Виды физических явлений. Тела и вещества.

Проверочная работа для начинающих физиков.

К какому виду явлений относится явление на картинке?

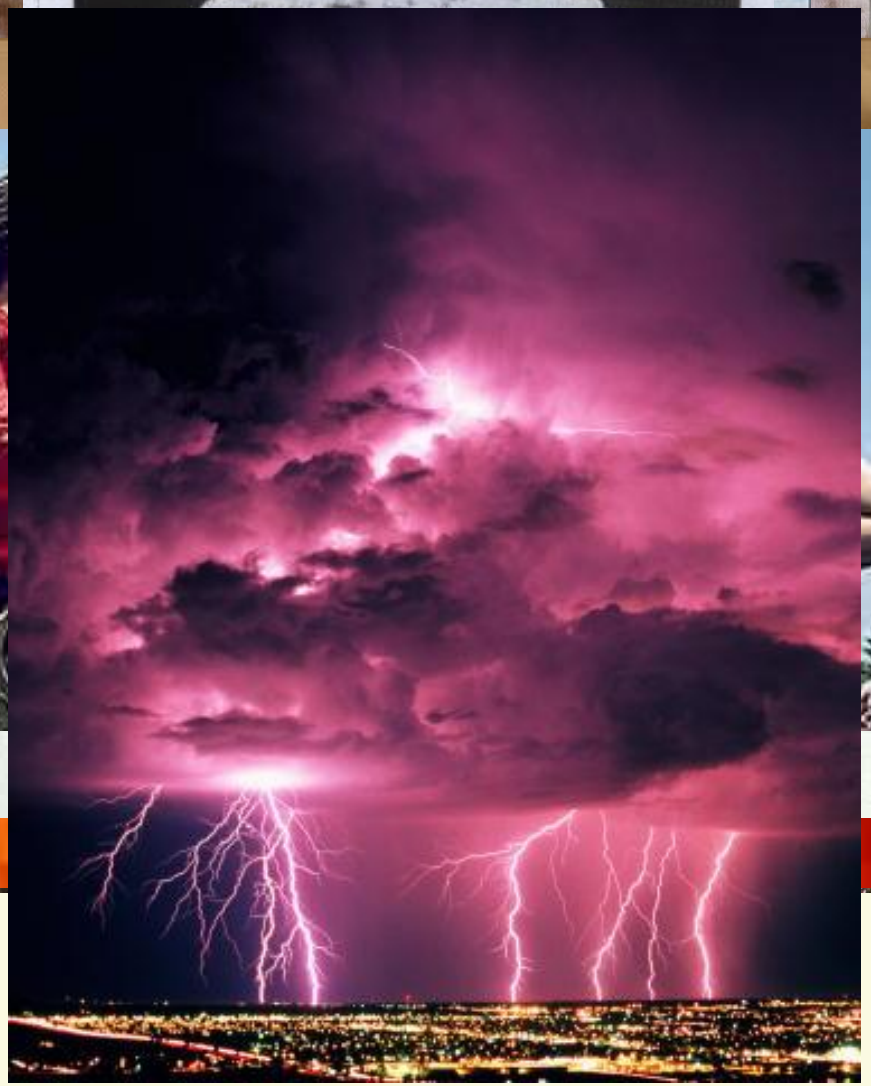

- Механическое
- Тепловое
- Световое
- Электрическое
- Магнитное
- Звуковое
- Атомное (ядерное)

Начертите в тетради таблицу

Физическое тело	***Вещество***	***Явление***

и распределите в ней слова:

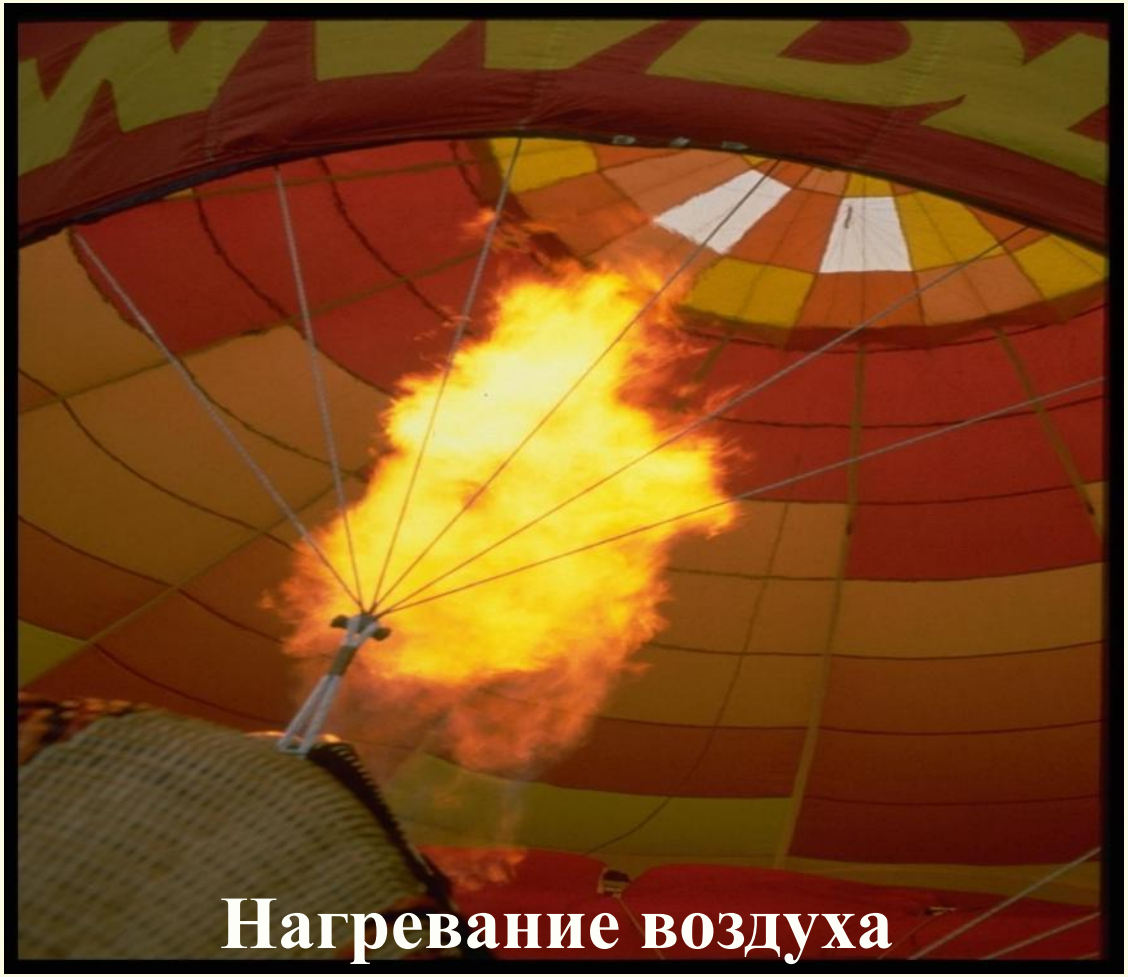

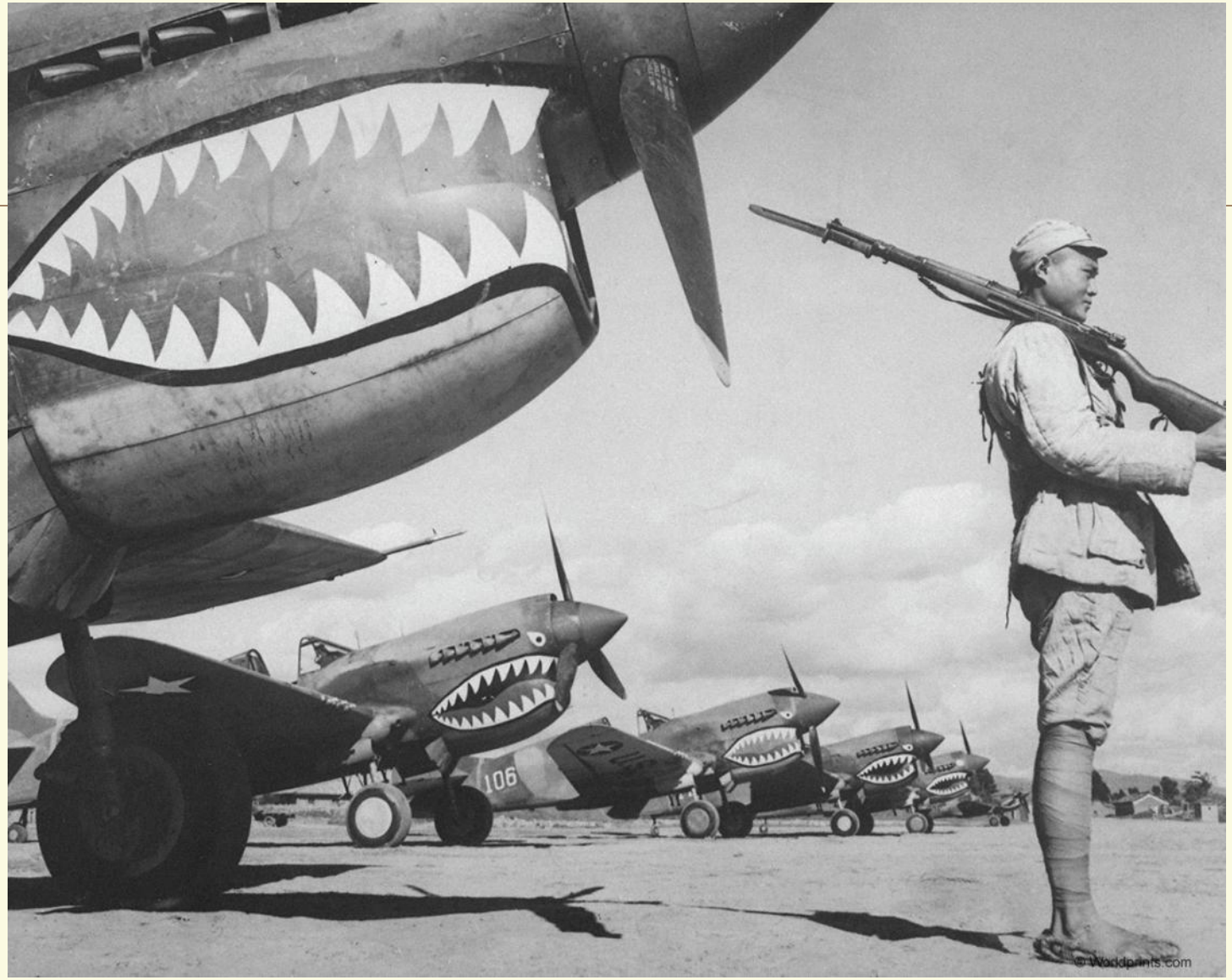

Самолёт

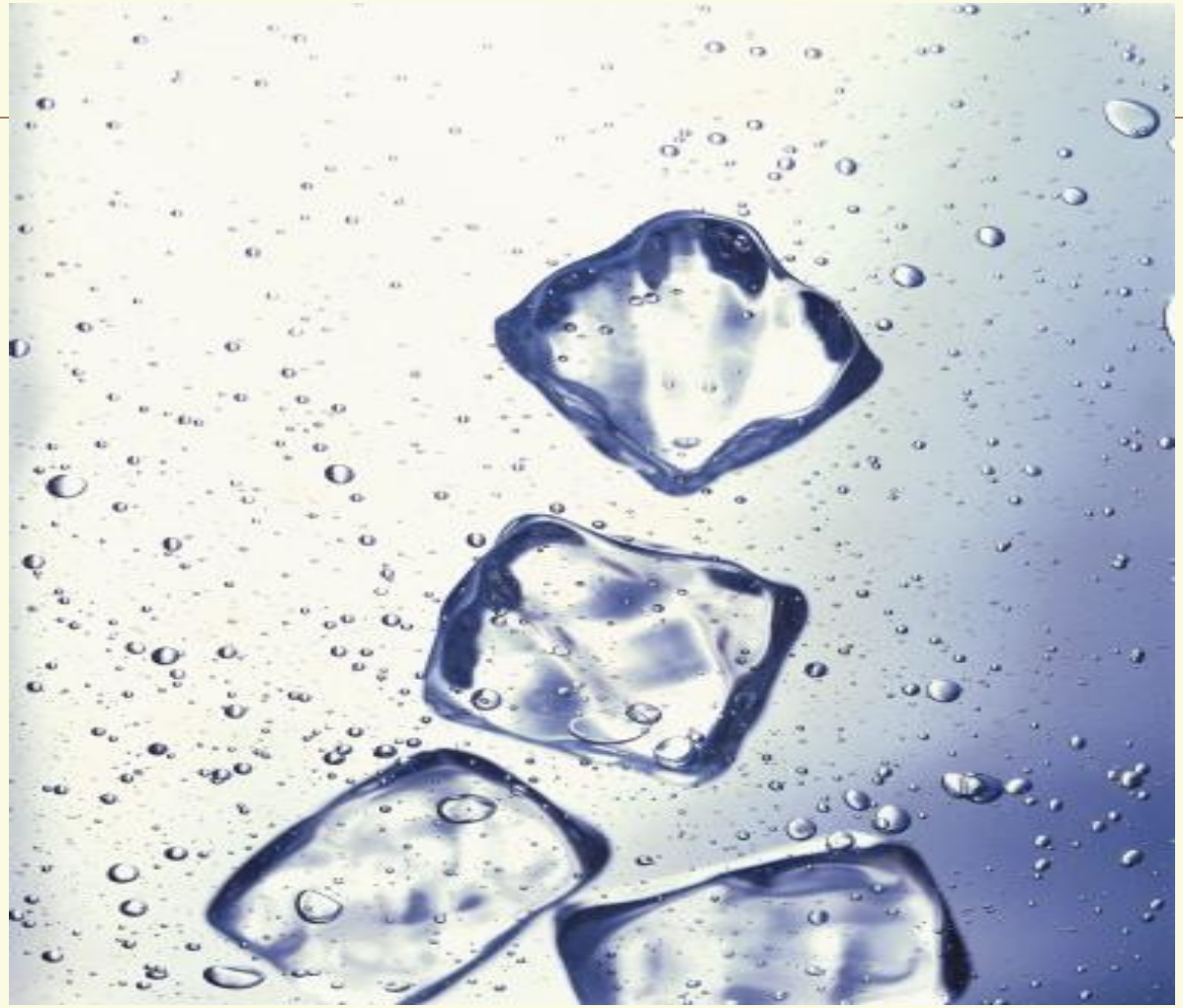

Лёд

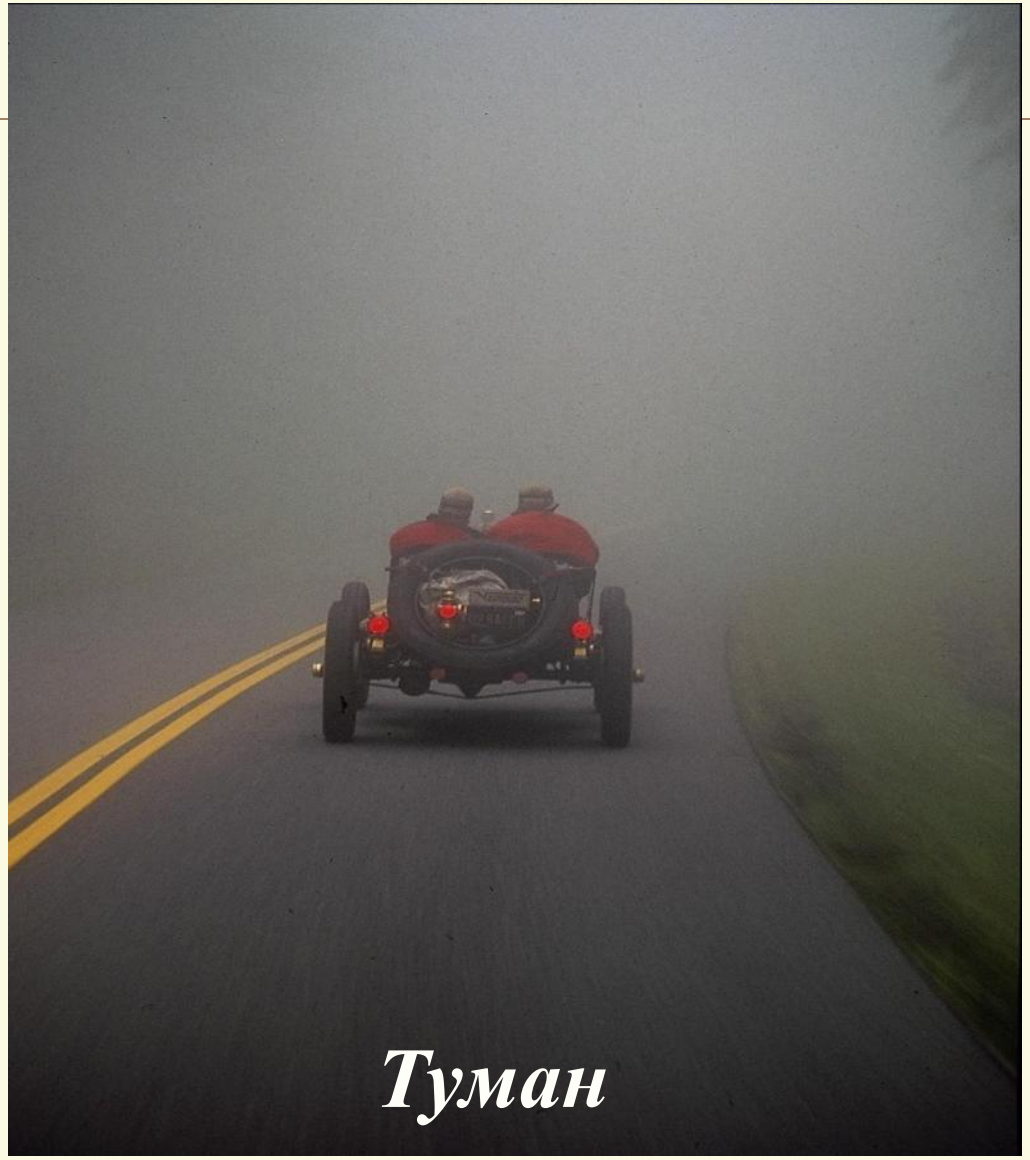
Туман

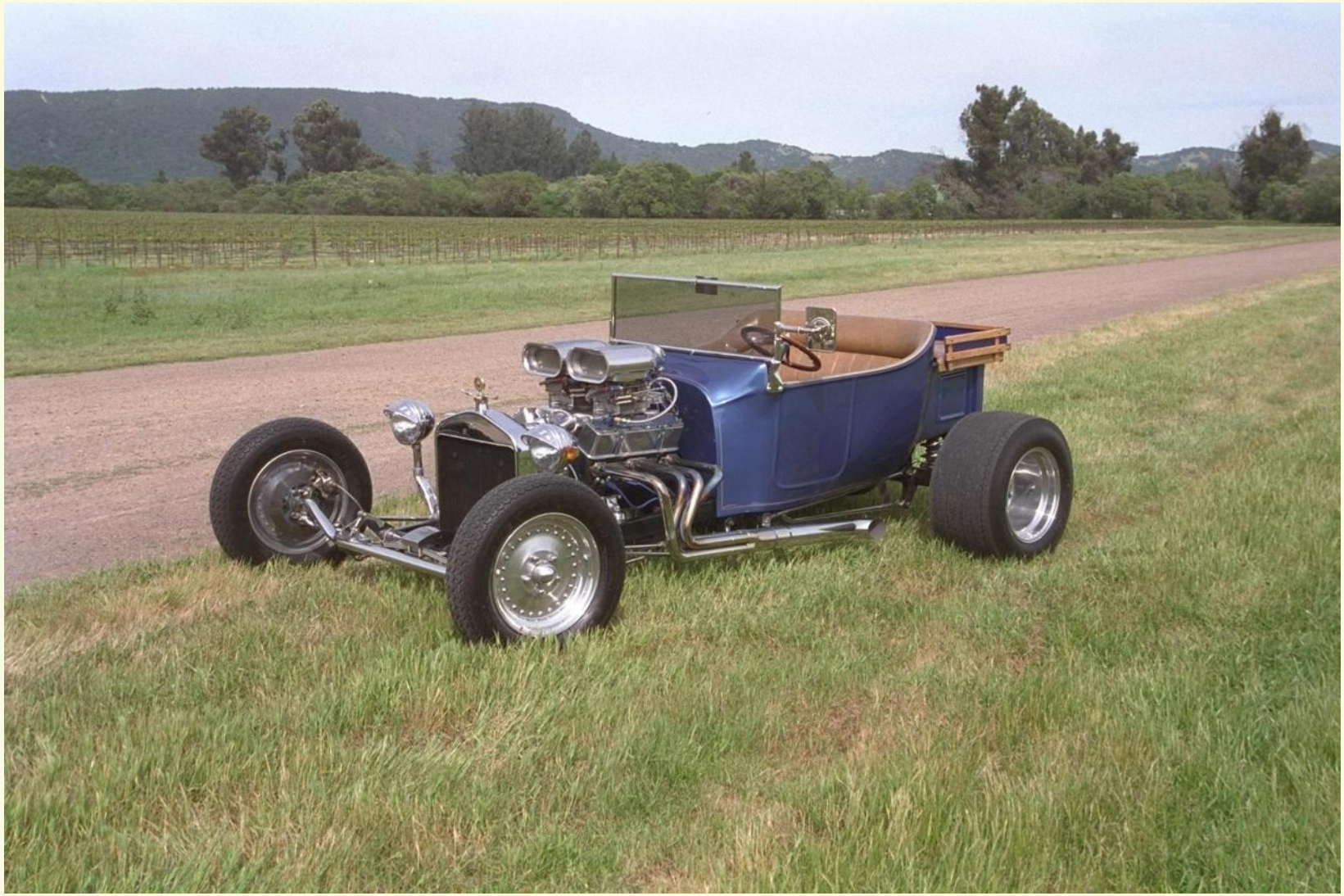

авто

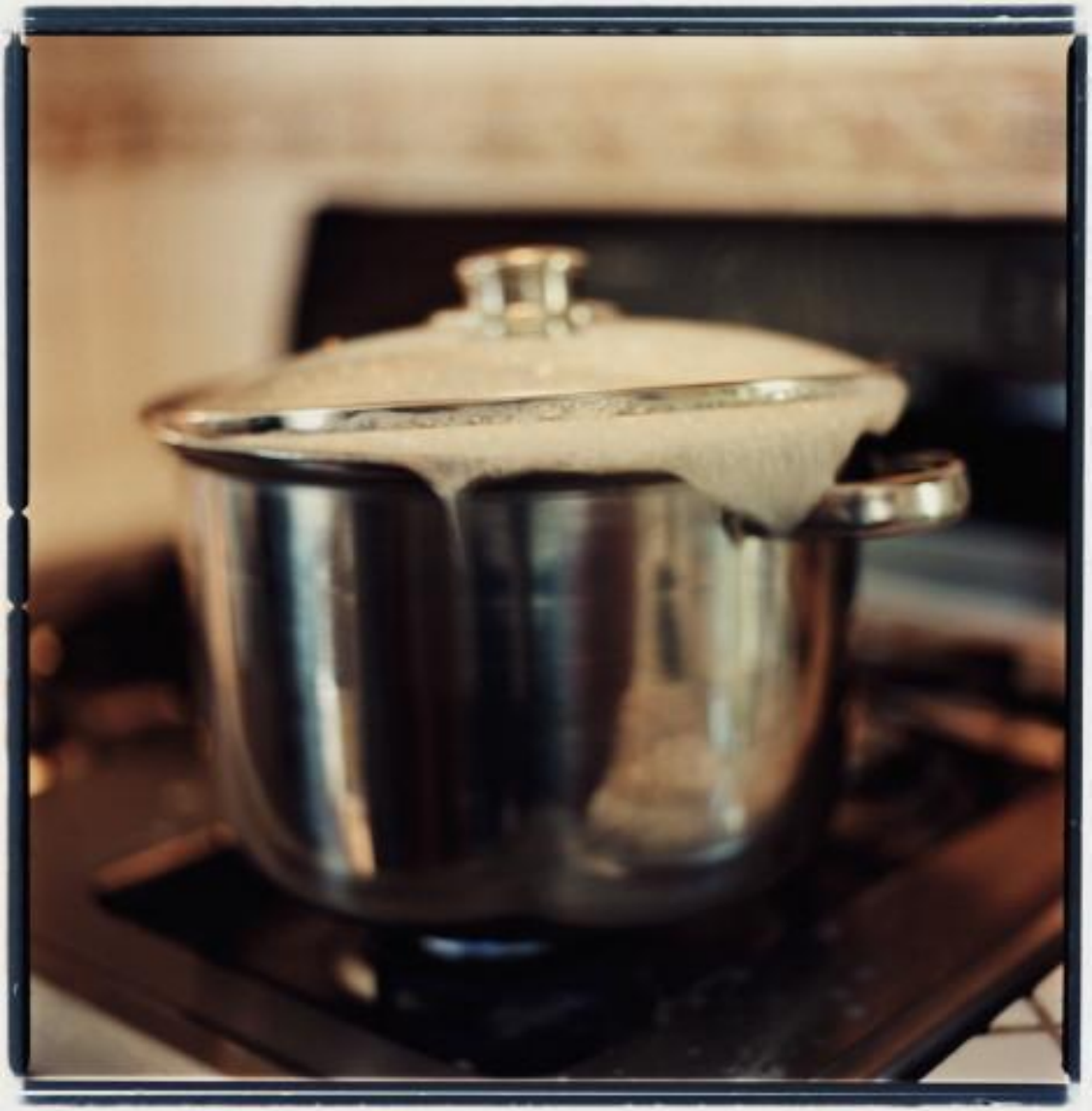

Кипение

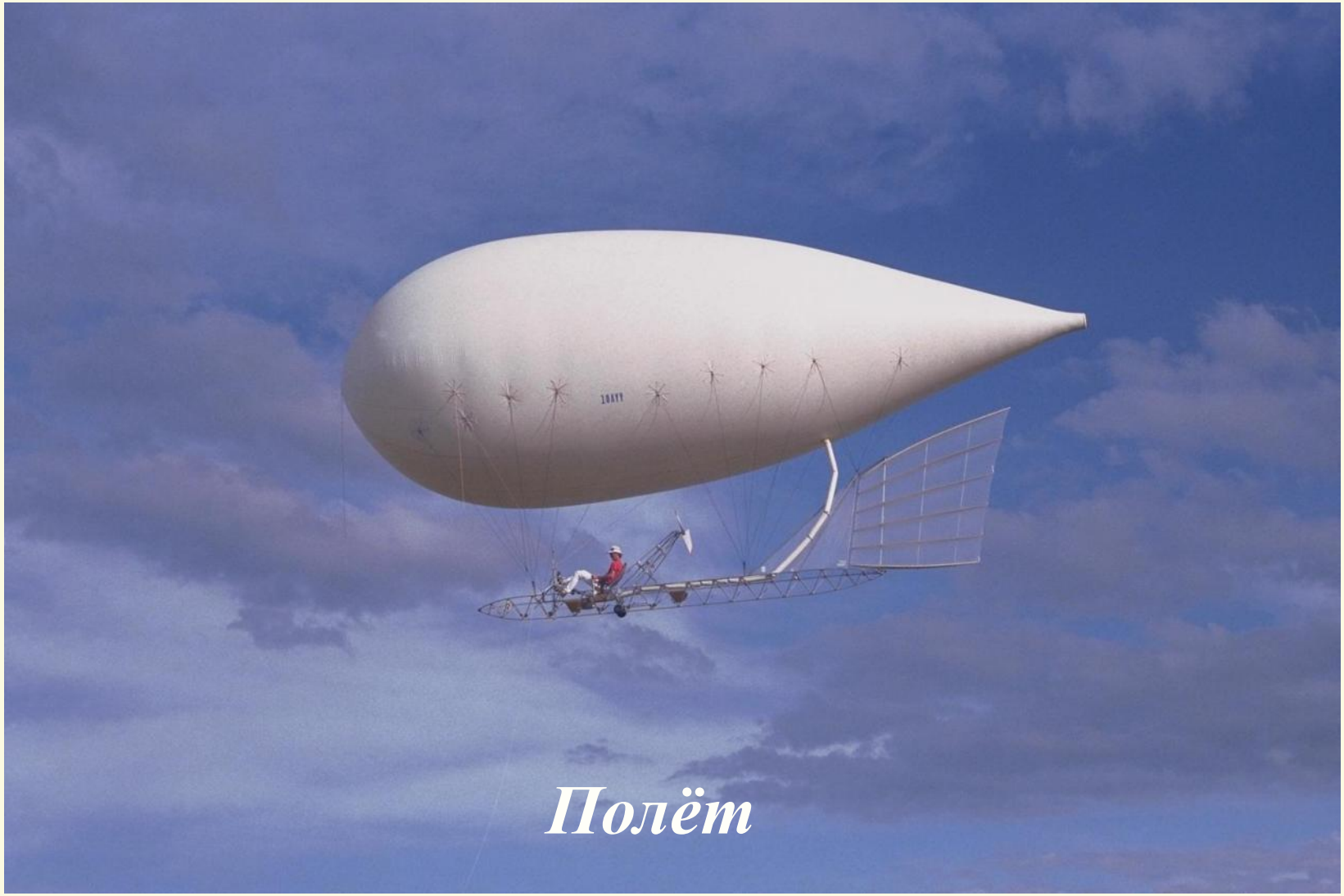
Полёт

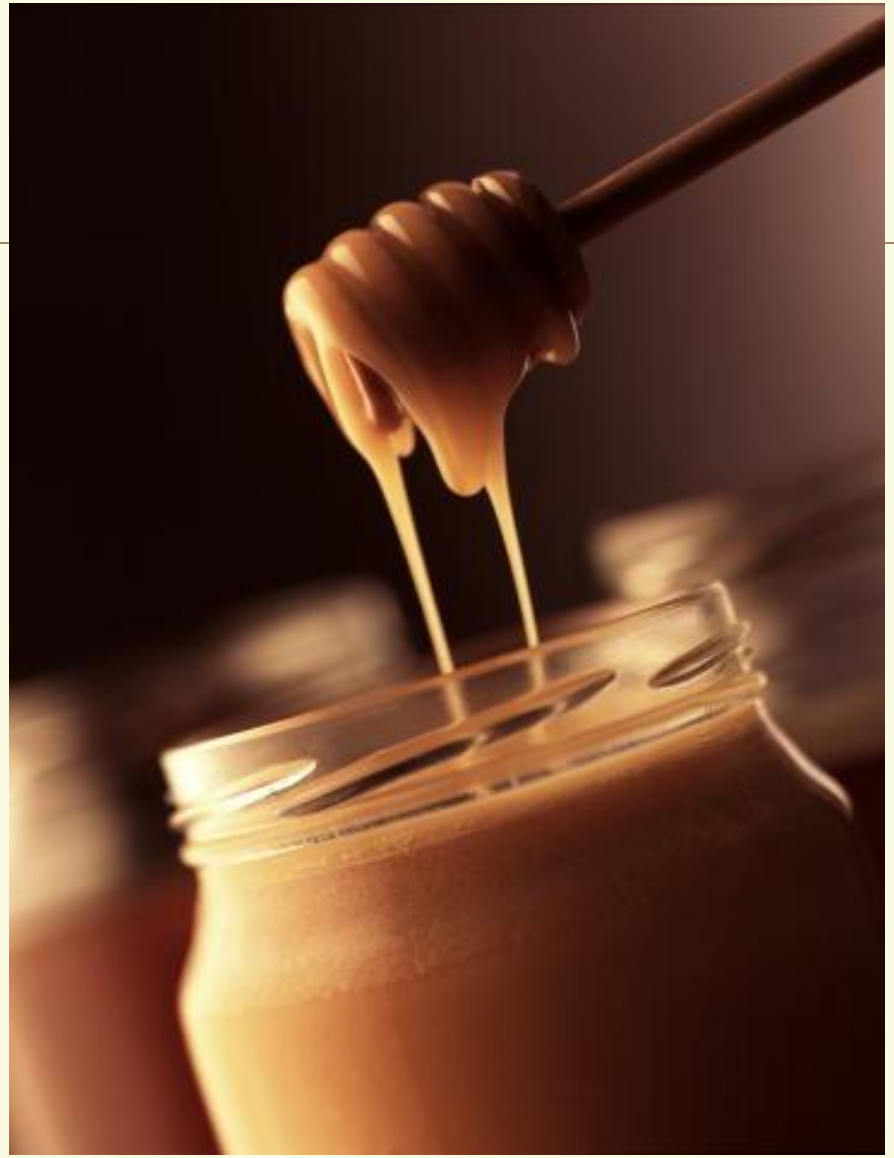

Мёд

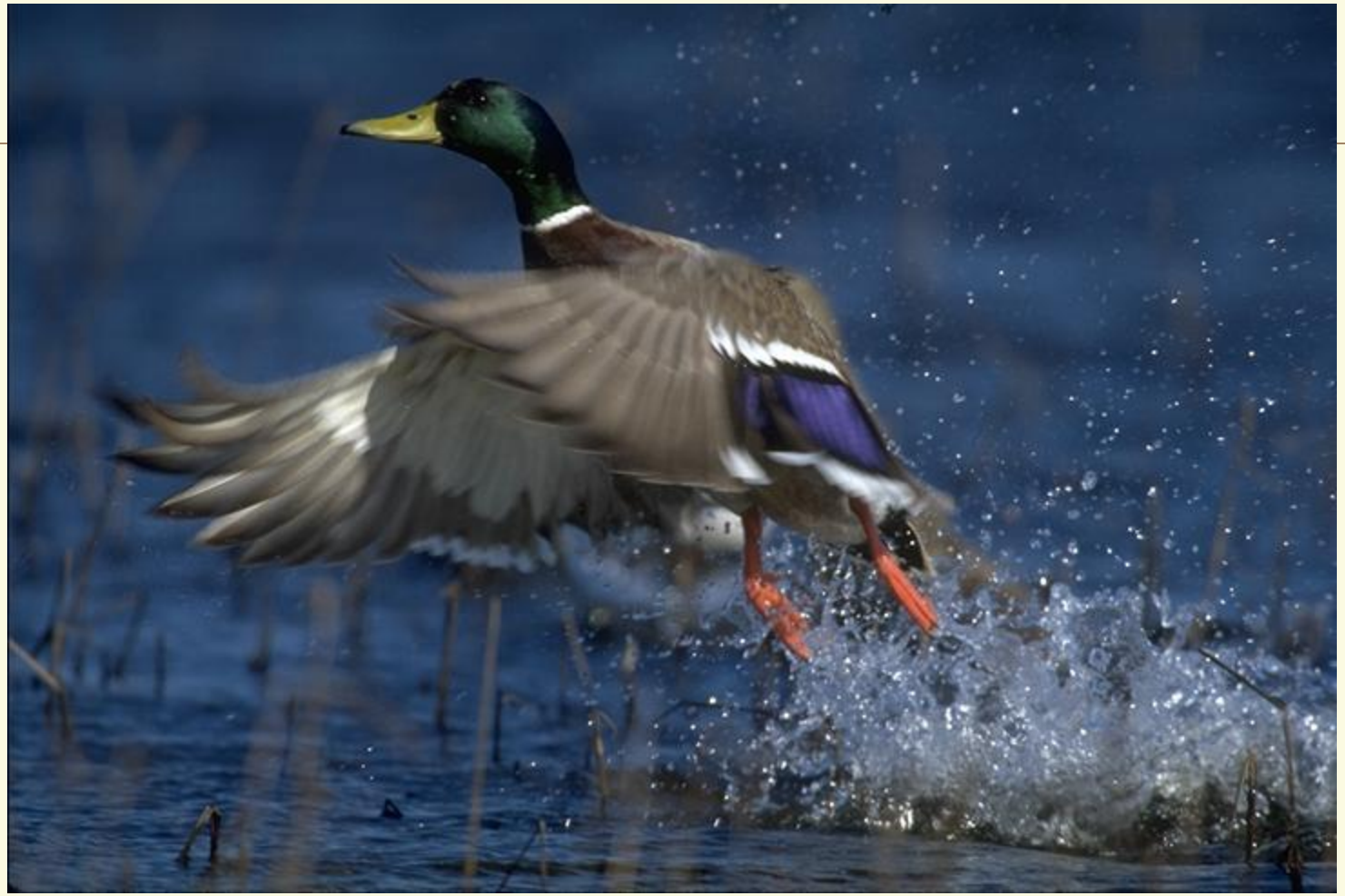

Взлёт

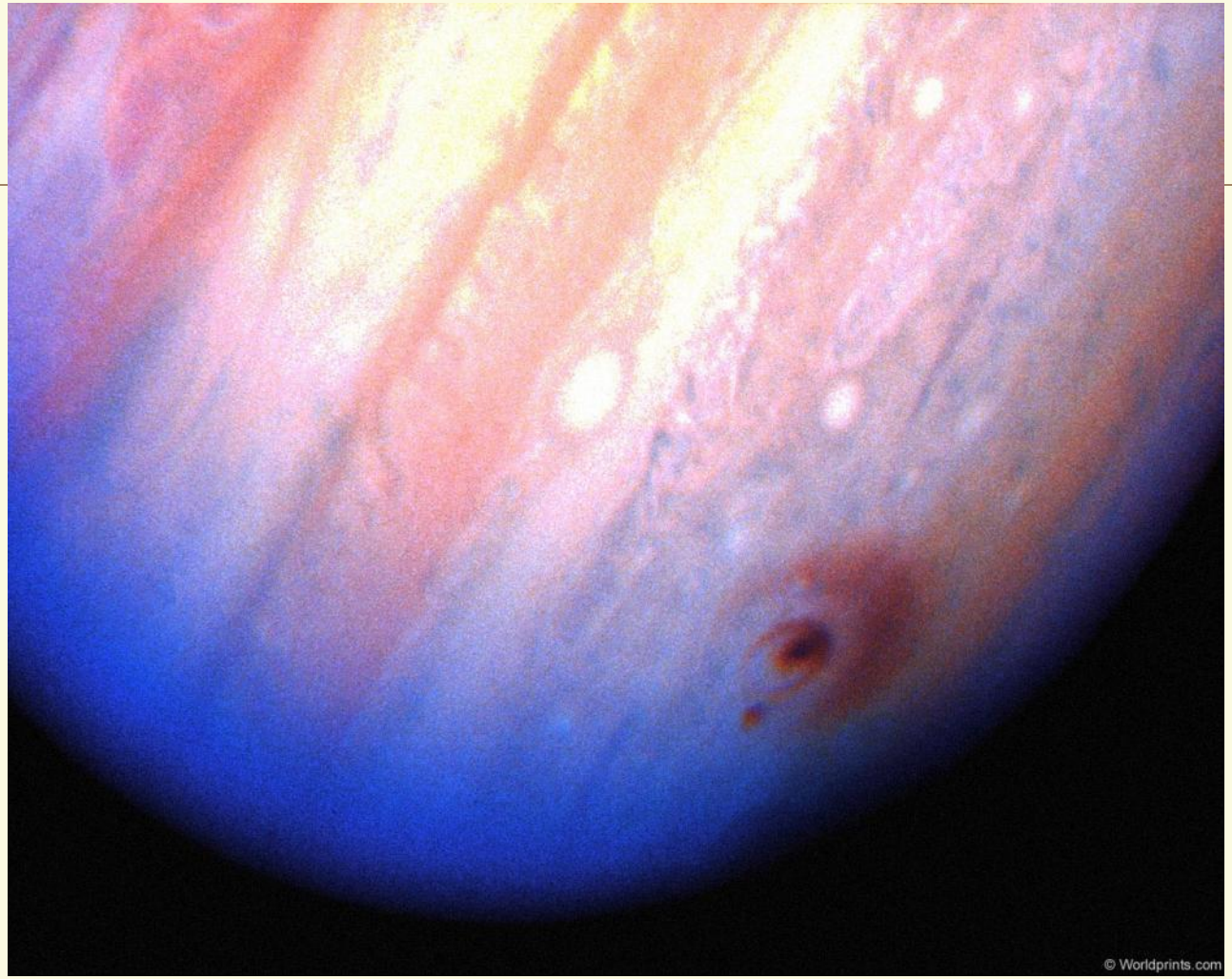

Планета

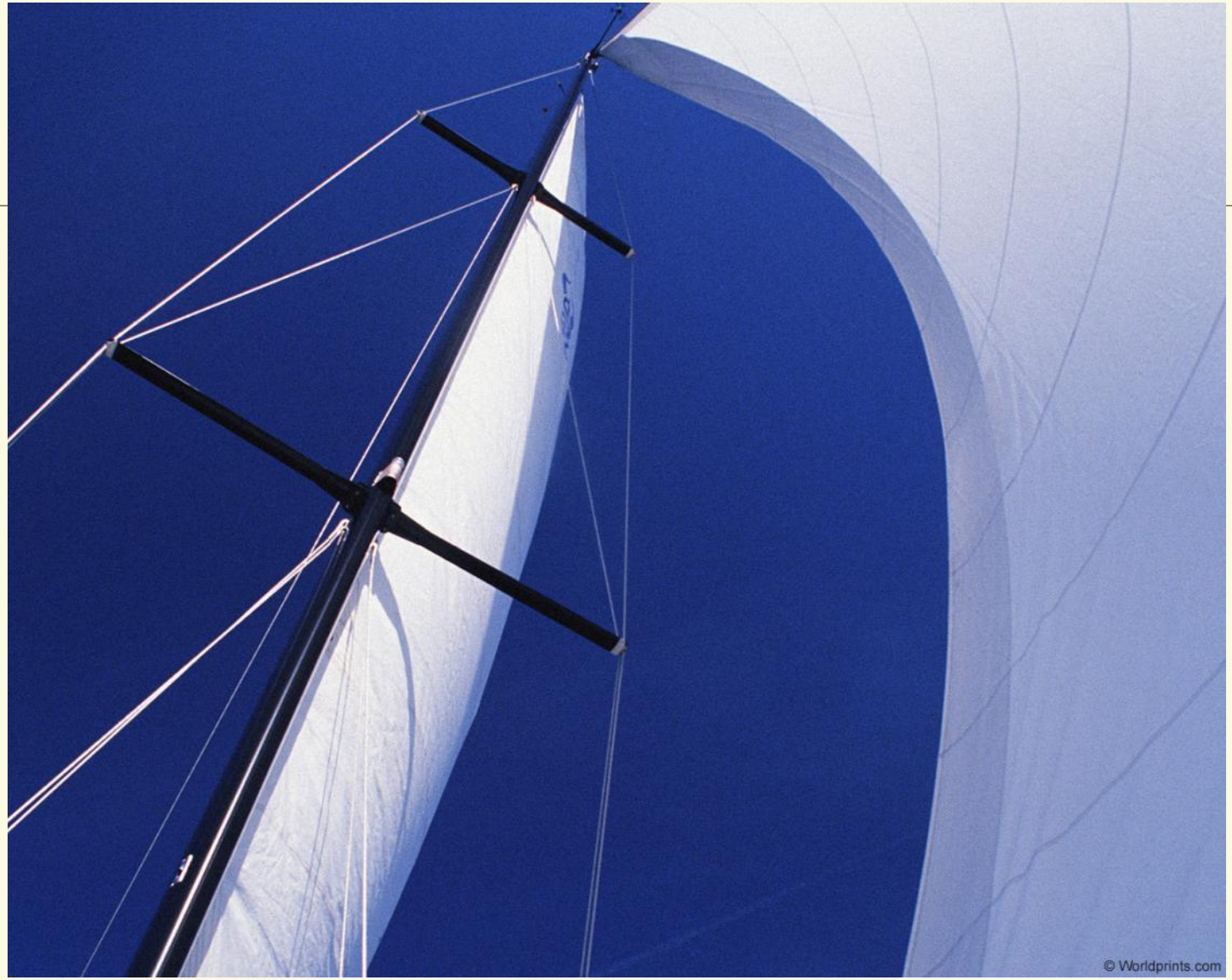

Парус

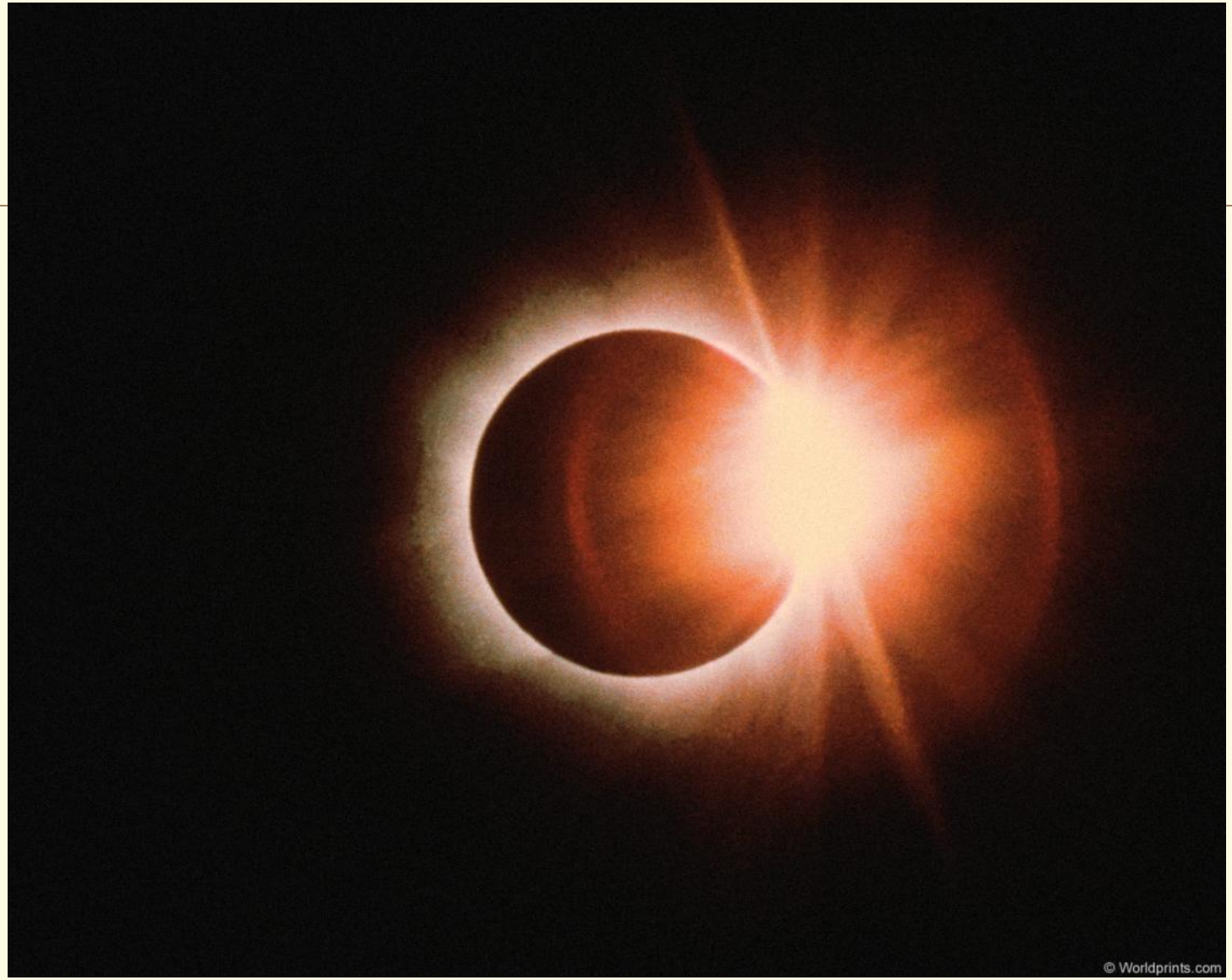

Затмение

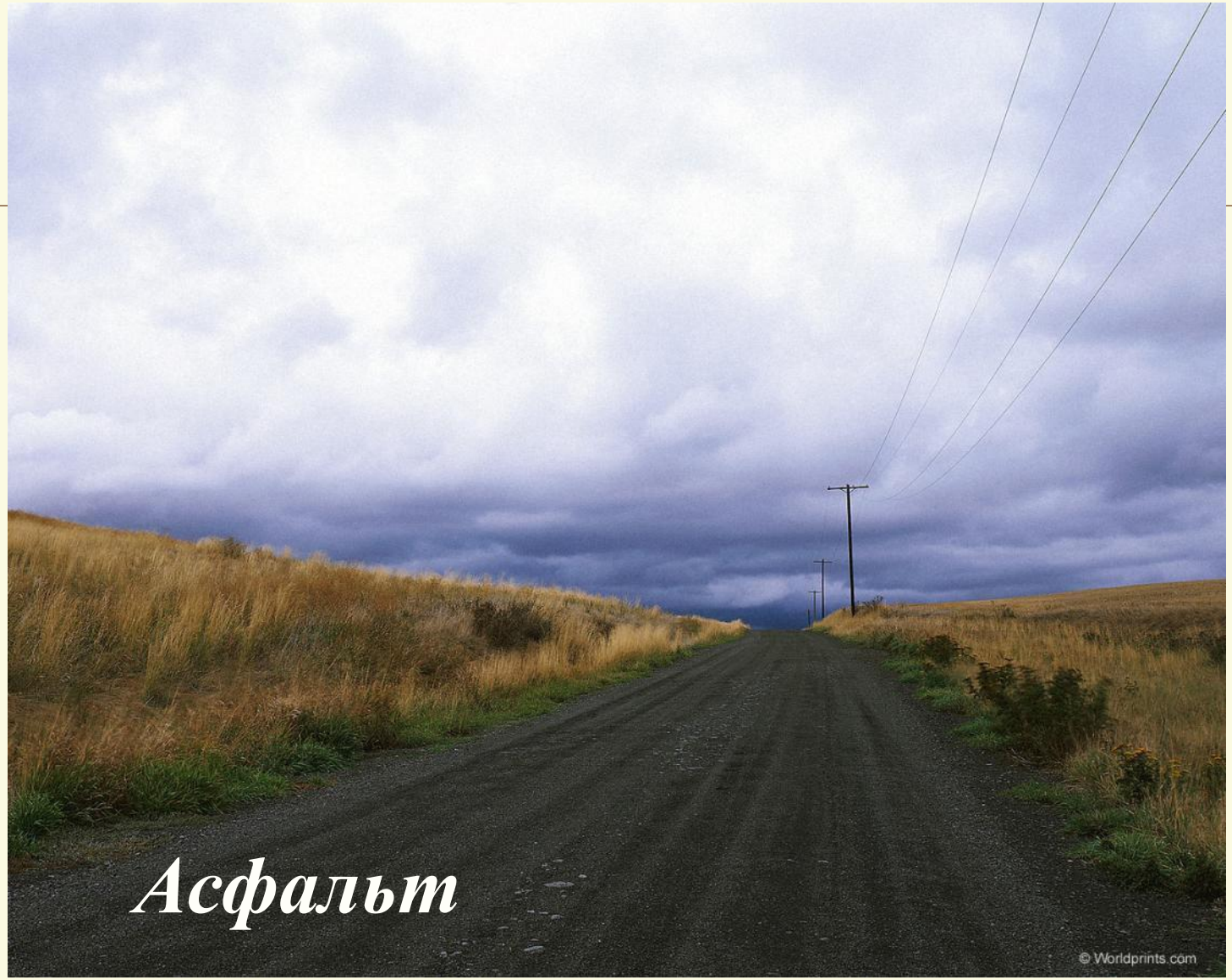

Асфальт

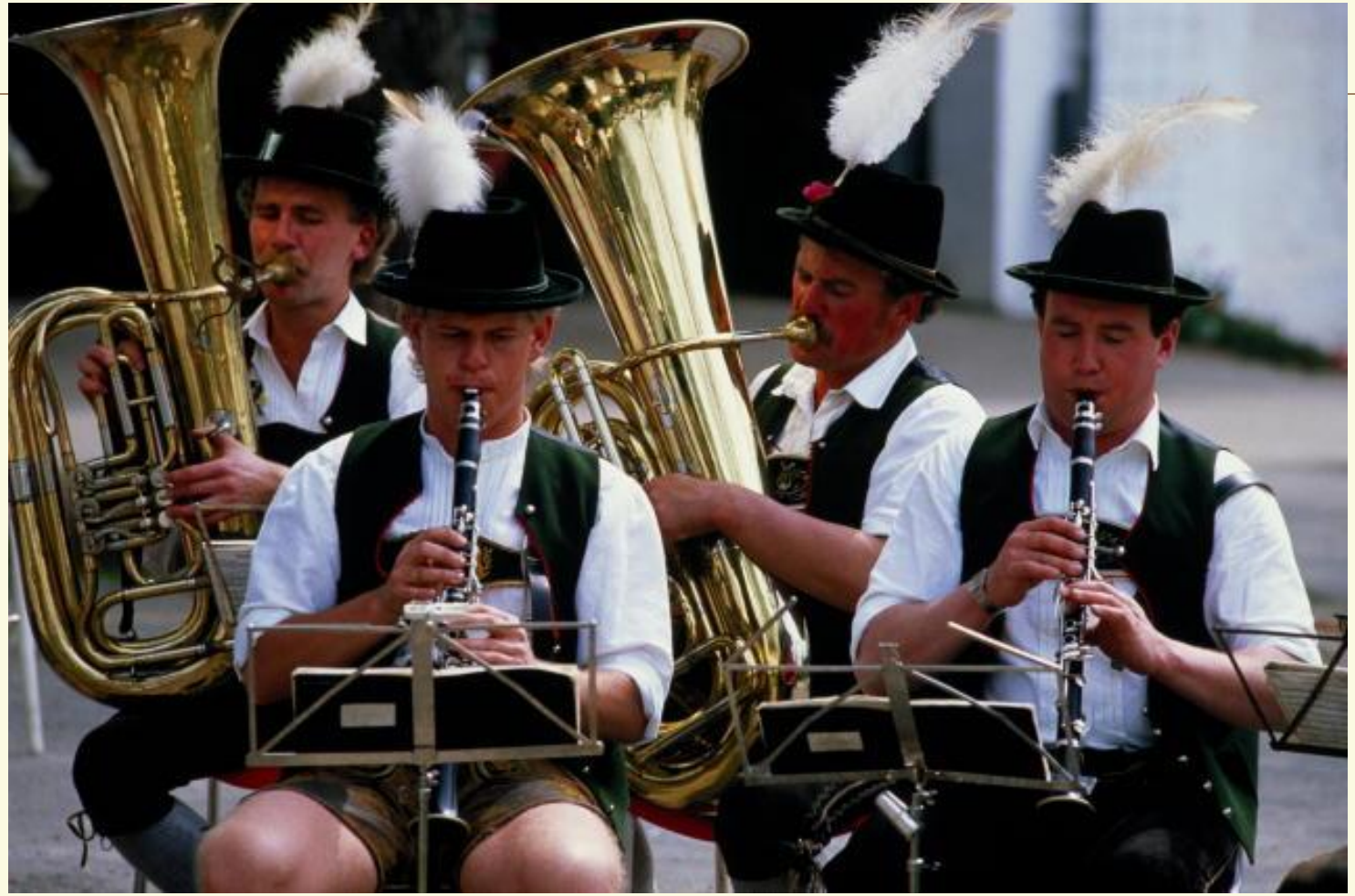

Звук

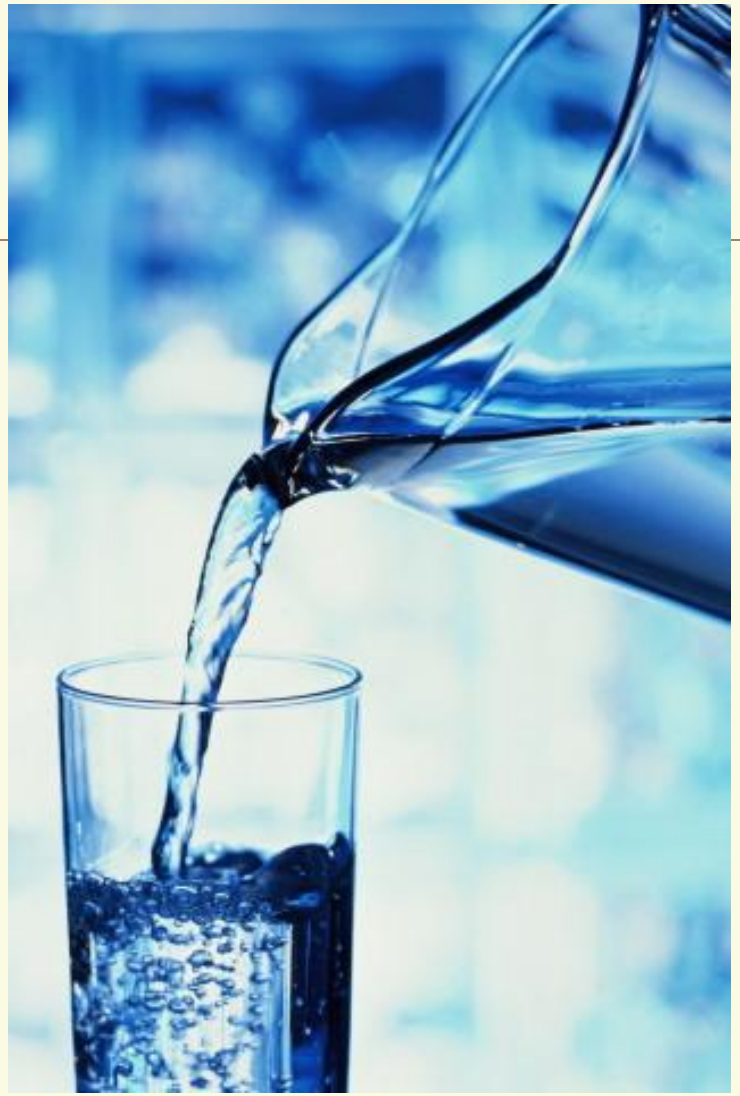

вода

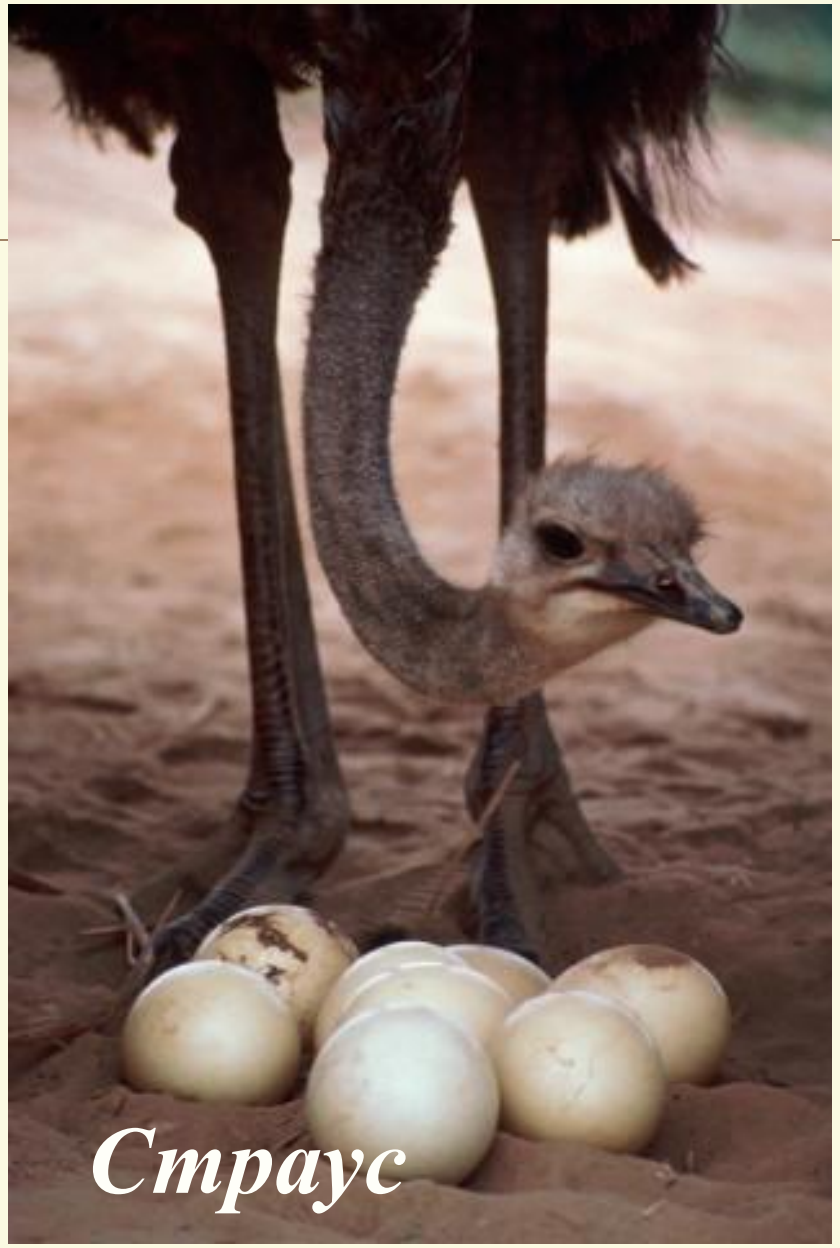
Страус

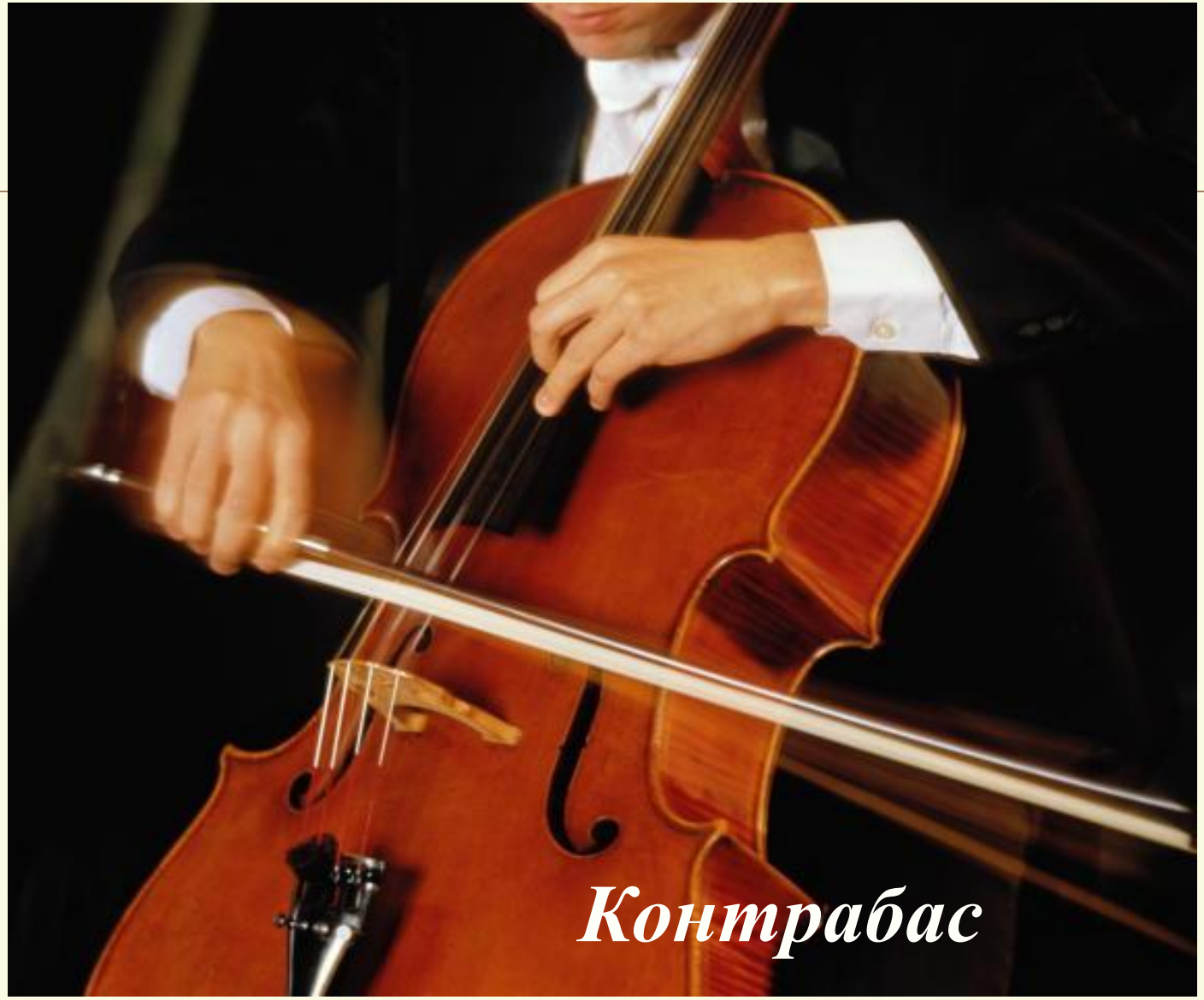
Контрабас

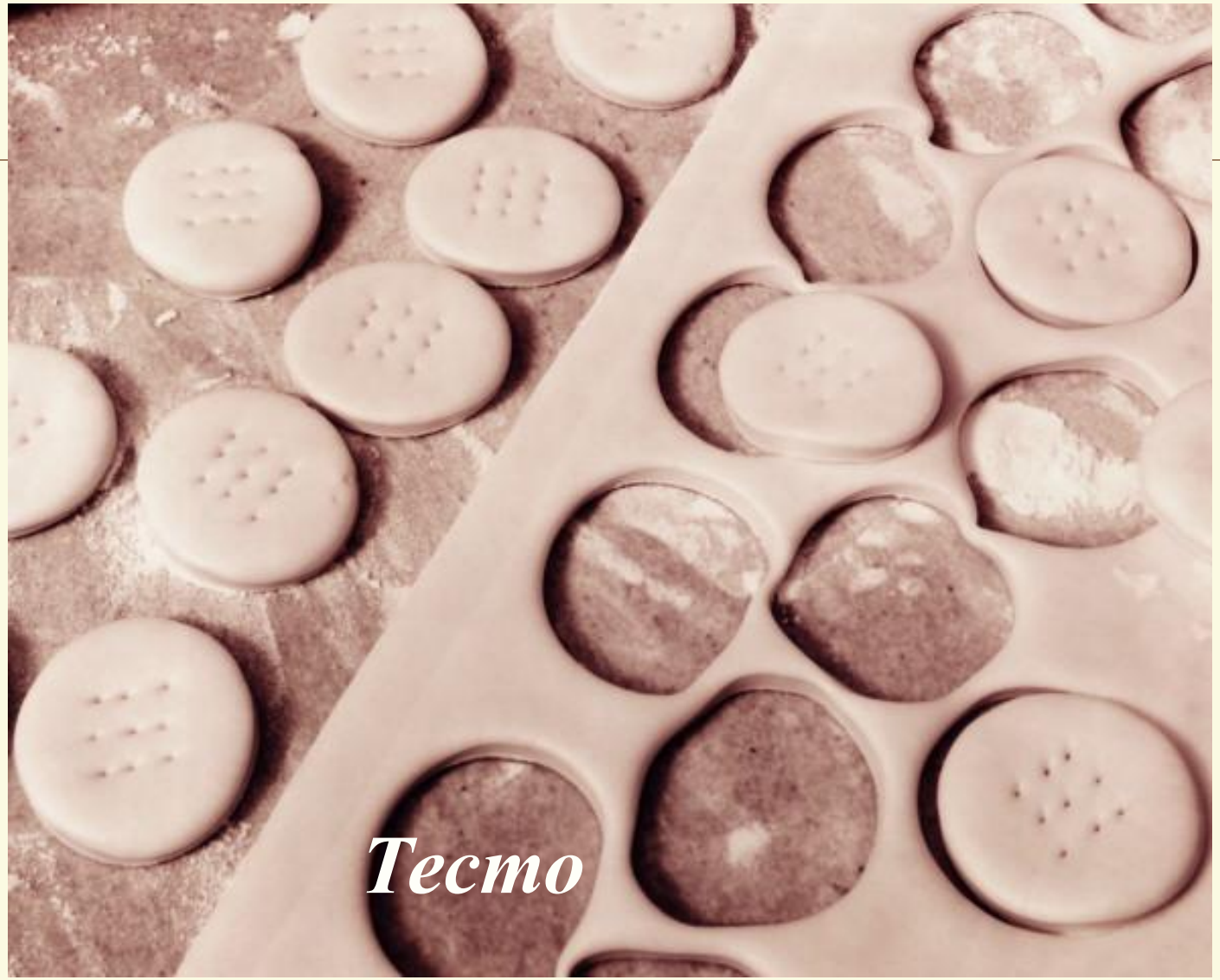
Тесто

Проверим?

Физическое тело	*Вещество*	*Явление*
самолет Авто Планета Парус Страус контрабас	Лед Мед Асфальт Вода тесто	Нагревание воздуха Туман Кипение Полет Взлет Затмение звук

МОЛОДЦЫ!