МОУ «СОШ №4» г.Корсаков, Сенин В.Г.

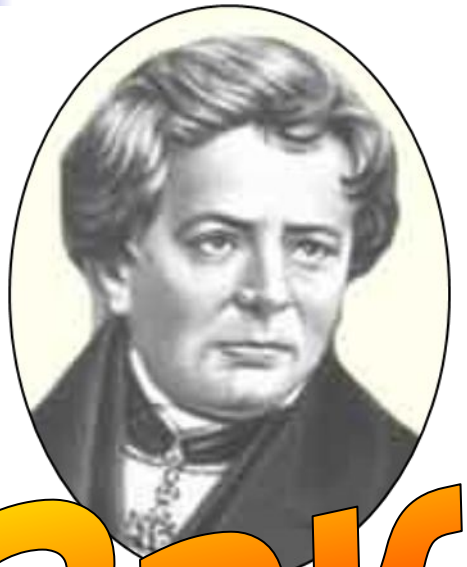

Закон Ома

Повторим

- 1. Кусок медной проволоки разрезали пополам. Изменилось ли сопротивление проволоки? Во сколько раз?
- 2. Размеры медного и железного проводов одинаковы. Сопротивление какого провода больше?

- 1., Имеются две проволоки одинакового сечения и длины. Одна проволока - из меди, другая - из никелина. Какая из них имеет большее сопротивление?
  2. Удельное сопротивление нихрома 1,1. Что это значит?

Заполни пропуски:

- Электрический ток в цепи - это направленное -------- заряженных частиц в электрическом поле.
- Чем ------- действие электрического поля на эти частицы, тем и ------ сила тока в цепи.

Правильный текст:

- Электрический ток в цепи - это направленное ***движение*** заряженных частиц в электрическом поле.
- Чем ***сильнее*** действие электрического поля на эти частицы, тем и ***больше*** сила тока в цепи.

Предположение о зависимости силы тока от напряжения

$$I \sim U$$

?

Проверим…

СТЕНД

$$I \sim \frac{1}{U}$$

?

Закон Ома для участка цепи

$$I = \frac{1}{R} U$$

I – сила тока в проводнике
U – напряжение на концах проводника
R – сопротивление проводника

Закон Ома для участка цепи

- ***Сила тока в участке цепи прямо пропорциональна напряжению на концах этого участка и обратно пропорциональна его сопротивлению.***

На каком уровне (на Ваш взгляд), Вы усвоили этот урок?

3 4 5

Закон Ома для участка цепи

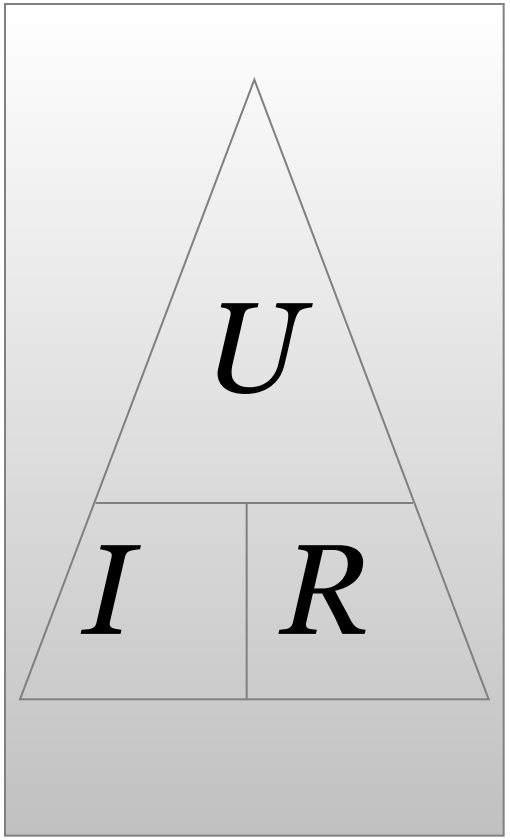

$$I = \frac{U}{R}$$

$$U = I \cdot R$$

$$R = \frac{U}{I}$$

Решение задач

- ***Задача 1***

При напряжении 220 В сила тока в спирали лампы равна 0,3 А. Какой будет сила тока, если напряжение уменьшится на 10 В?

Решение задач

- ***Задача 2***

На цоколе электрической лампы написано 3,5 В; 0,28 А. Что это значит? Найдите сопротивление спирали лампы.

Решение задач

- ***Задача 3***

Какое напряжение надо создать на концах проводника, сопротивлением 20 Ом, чтобы в нем возникла сила тока 0,5 А?

Решение задач

- ***Задача 4***

Какое напряжение нужно приложить к свинцовой проволоке длиной 2 м чтобы сила тока в проволоке равнялась 2 А? Площадь поперечного сечения проволоки 0,3 мм^2 .

МОУ «СОШ №4» г.Корсаков, Сенин В.Г.

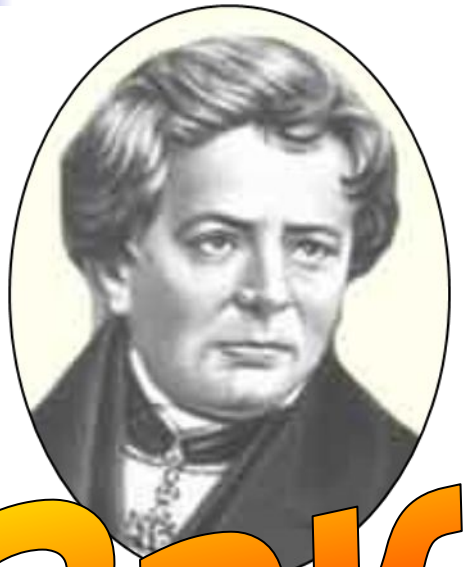

Закон Ома