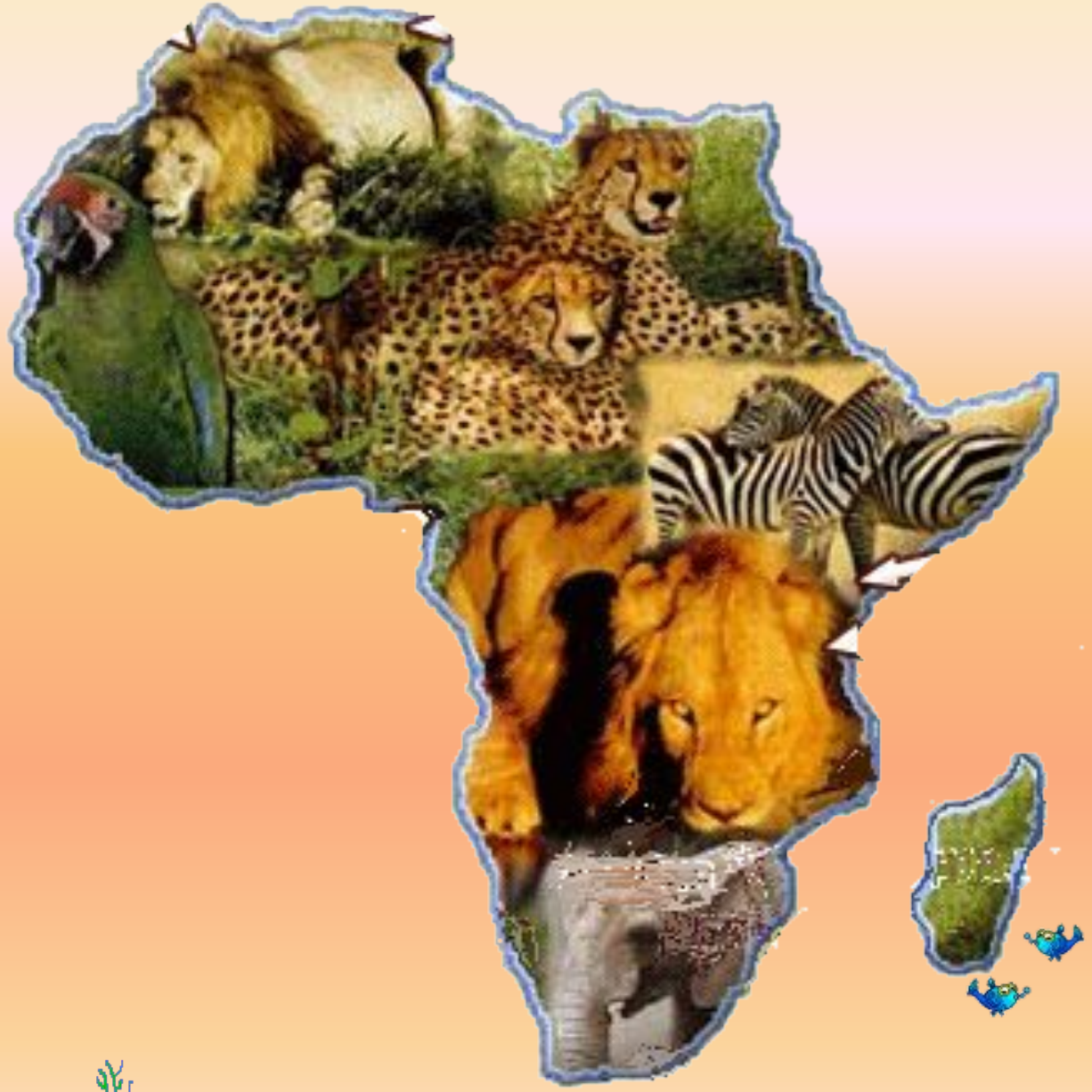

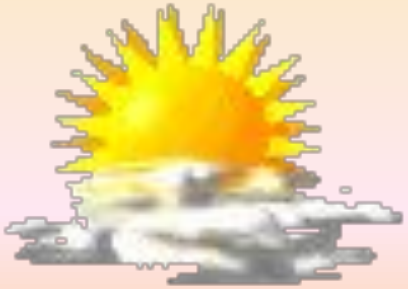

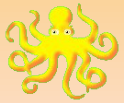

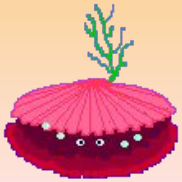

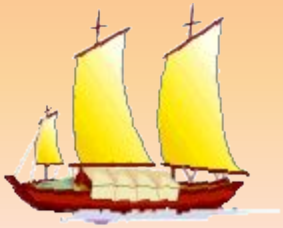

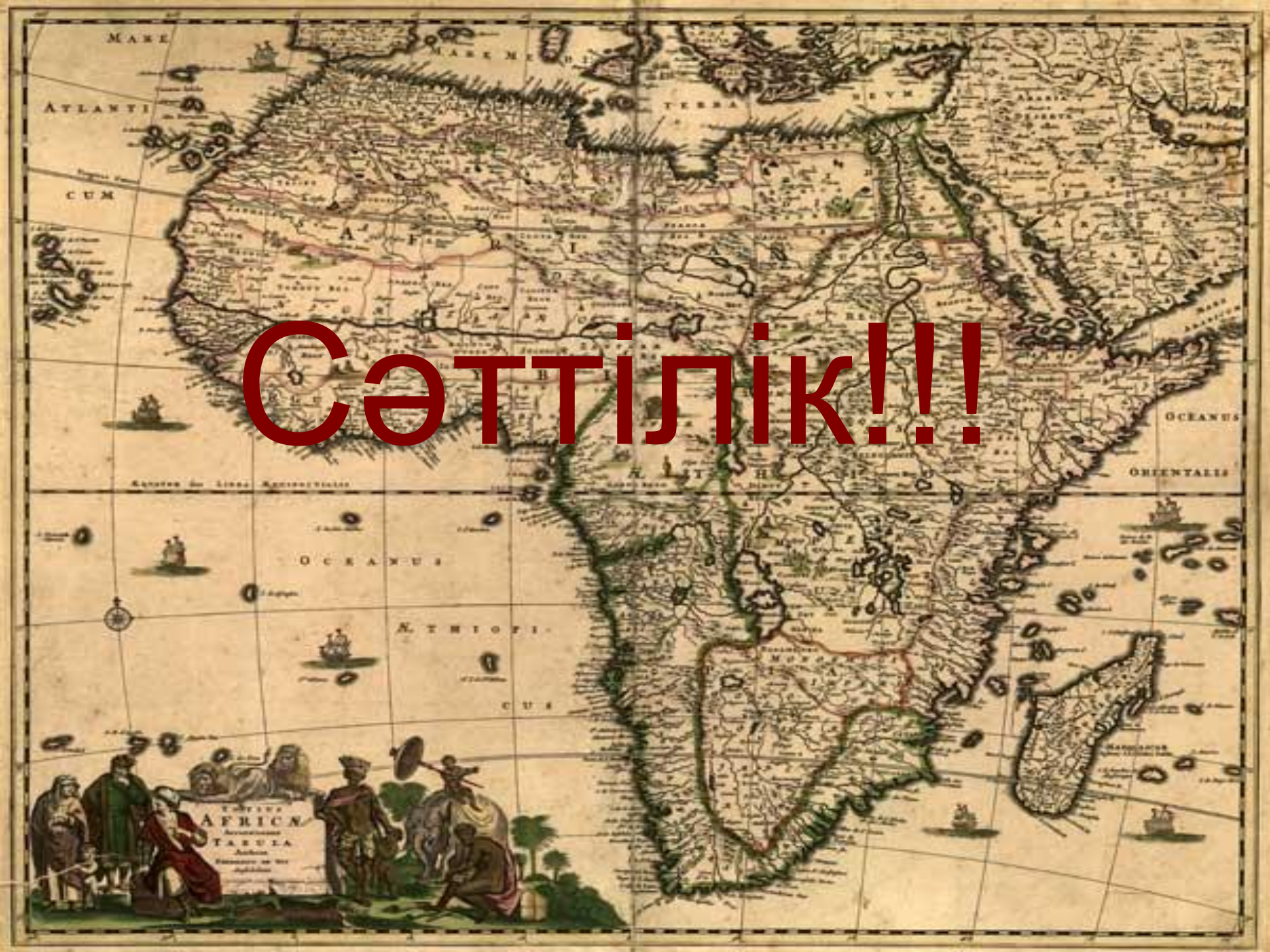
Сәттілік!!!
OCEANUS
ORIENTALIS
OCEANUS
AFRICA
TABULA

физикалық карта

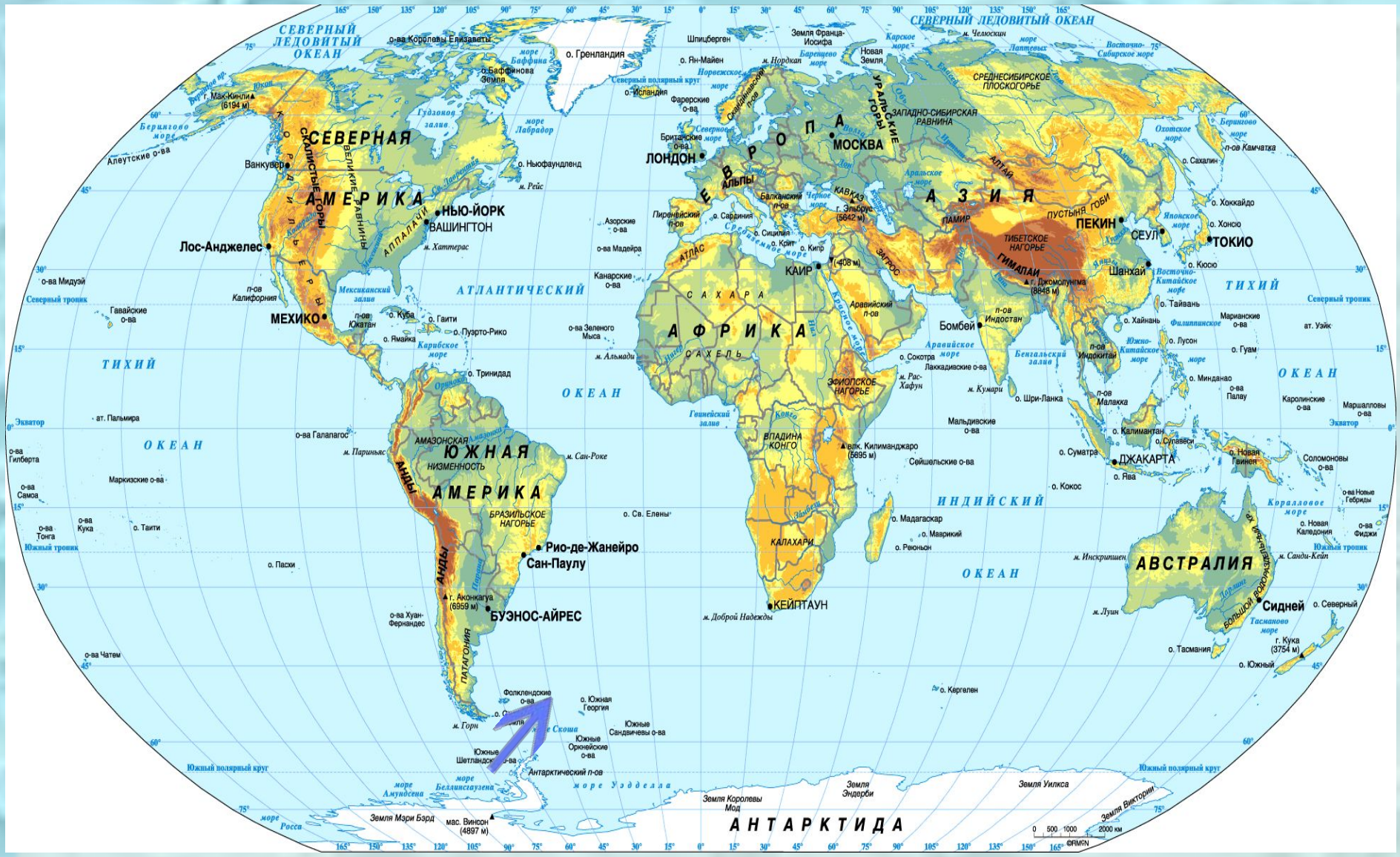

Африканың физикалық картасы

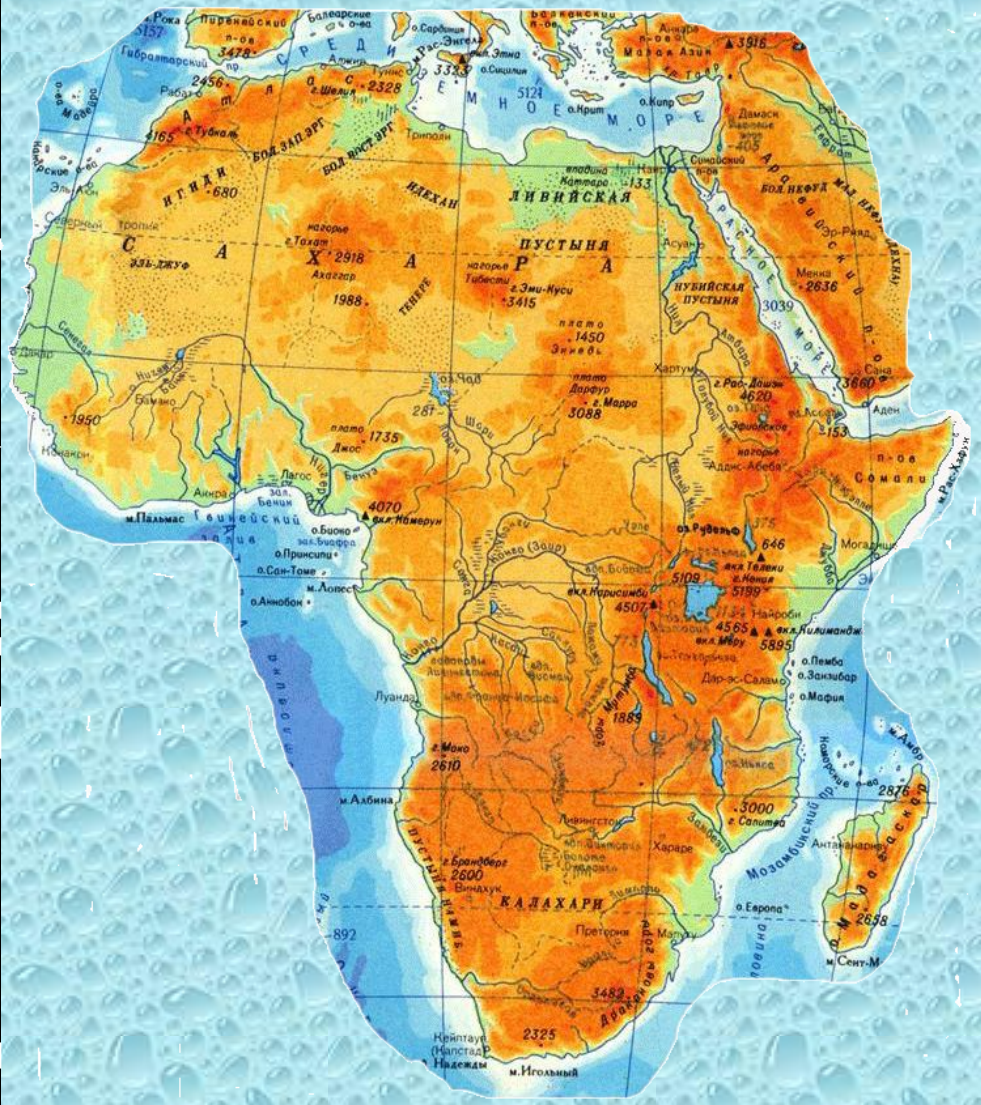
ЛИВИЙСКАЯ
ПУСТЫНЯ
НУБИЙСКАЯ ПУСТЫНЯ
КАЛАХАРИ
Триполи
Каир
Хартум
Аден
Найроби
Дар-эс-Салам
Луанда
Виндхук
Преторія
Хараре
Кейптаун (Капстад)
м.Игольный
м.Альбина
м.Пальмас
м.Сент-М
о.Европа
о.Мадагаскар
о.Мафия
о.Занзибар
о.Пемба
о.Принсипи
о.Сан-Томе
о.Аннобон
о.Крит
о.Кипр
о.Сицилия
о.Сардиния
Мозамбикский пр.
Гибралтарский пр.
Бомбейский п-ов
Сомали
Аравия
Малая Азия
Балеарские о-ва
Канарские о-ва
Мадейра
Сенегал
Бамако
Конакри
Дакар
Лагос
Бенин
Аккра
Абидджан
Монровия
Бисау
Бразвиль
Киншаса
Луанда
Найроби
Аддис-Абеба
Асуан
Мекка
Сана
Дамаск
Триполи
Тунис
Алжир
Рабат
Тибести
Ахаггар
Тенере
Тассили
Эмиль
Дарфур
Джос
Шари
Чад
Нигер
Конго (Заире)
Замбези
Лимпопо
Оранжевая
Кунене
Окаванго
Замбези
Танганьика
Виктория
Рудольф
Киливанджаро
Кения
Мерру
Нгоронгоро
Тибести
Тахат
Эмиль-Куси
Эфиопское
Эль-Джуф
Ахаггар
Тубкаль
Шелия
Этна
Сицилия
Сардиния
Крит
Кипр
Триполи
Каир
Хартум
Аден
Найроби
Дар-эс-Салам
Луанда
Виндхук
Преторія
Хараре
Кейптаун
Каир
Триполи
Тунис
Алжир
Рабат
Дакар
Бамако
Конакри
Монровия
Лагос
Бенин
Аккра
Абидджан
Бисау
Бразвиль
Киншаса
Луанда
Найроби
Аддис-Абеба
Асуан
Мекка
Сана
Дамаск
Триполи
Тунис
Алжир
Рабат
Тибести
Ахаггар
Тенере
Тассили
Эмиль
Дарфур
Джос
Шари
Чад
Нигер
Конго (Заире)
Замбези
Лимпопо
Оранжевая
Кунене
Окаванго

1.Солтүстікте-Эль-Абьяд

2.Оңтүстікте– Игольный

3. Батысында– Альмади

4.Шығысында–Рас Хафун

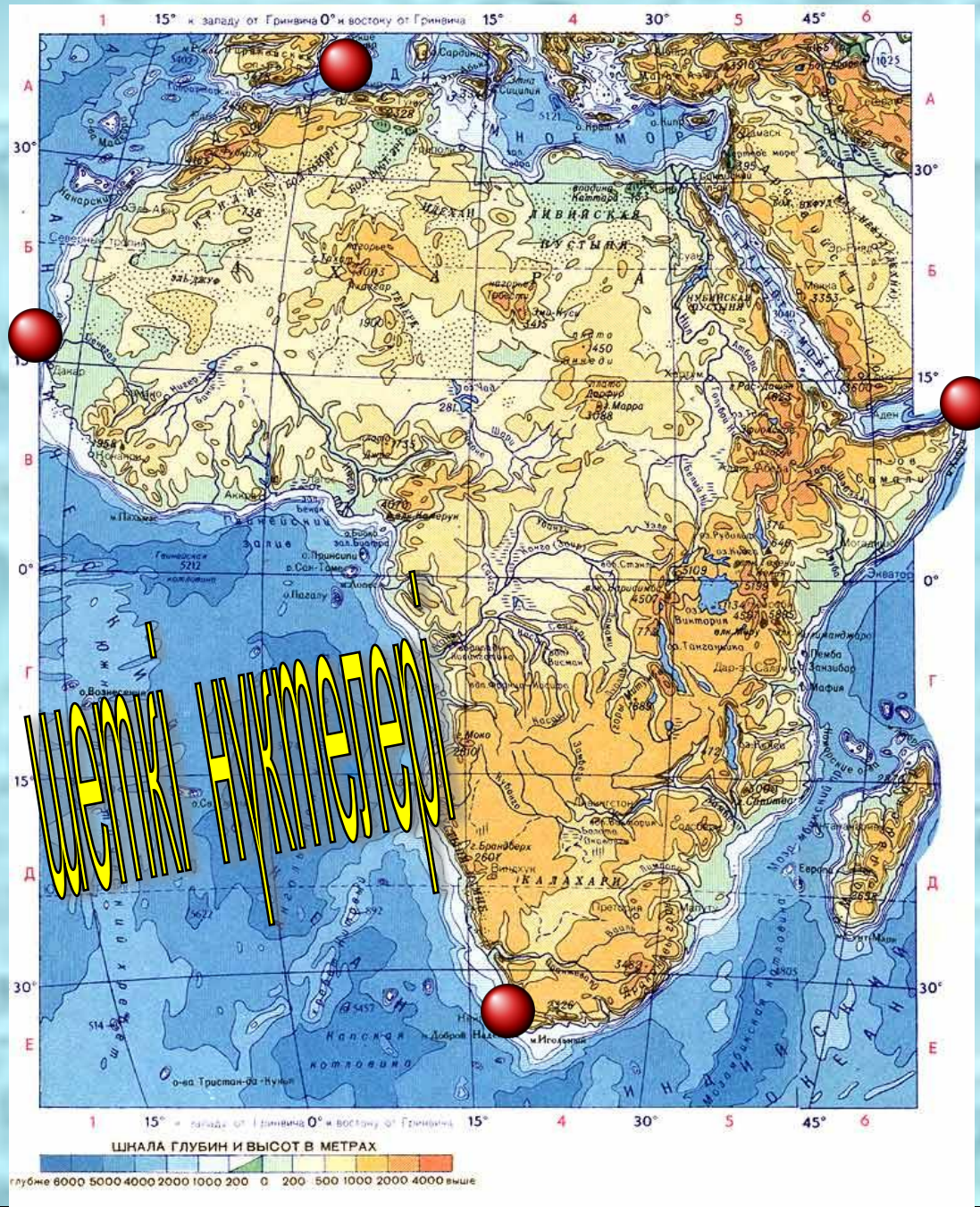

Африканың халқы және елдері

Сабақтың мақсаты:

Африканың халқы мен елдері туралы білімін қалыптастыру,барлық нәсілдердің бірдей екеніне, олардың сырт кейіптері жағынан ғана айырмашылығы болатынына көзін жеткізу.

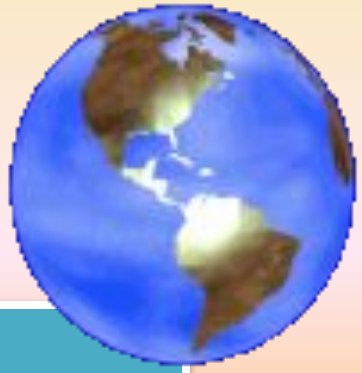

Африканың қазіргі кездегі халқының саны 1 млрд 30 млн астам . Материк халқының нәсілдік,тілдік және ұлттық құрамы өте күрделі Африкада Жер шарындағы негізгі үш нәсілдің де өкілдері кездеседі. Африка байырғы халқын саны жағынан басым экваторлық нәсілдің өкілдері құрайды. Материктің көп бөлігінде Сахарадан оңүстікке қарай таралған негрлер мекендейді. Эфиопия таулы қыраттарын мекендейтін эфиопиялықтар мен негр тектестердің арасынан шыққан өтпелі нәсілге жатады. Еуропалық тектестер нәсілге жататын халықтар Африканың солтүстігі мен оңтүстігінде тұрады. Әр халық тобына өзіндік тіл тән, жалпы алғанда 700 жуық жергілікті тіл бар

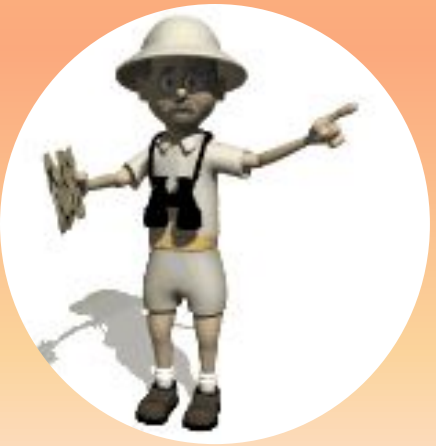

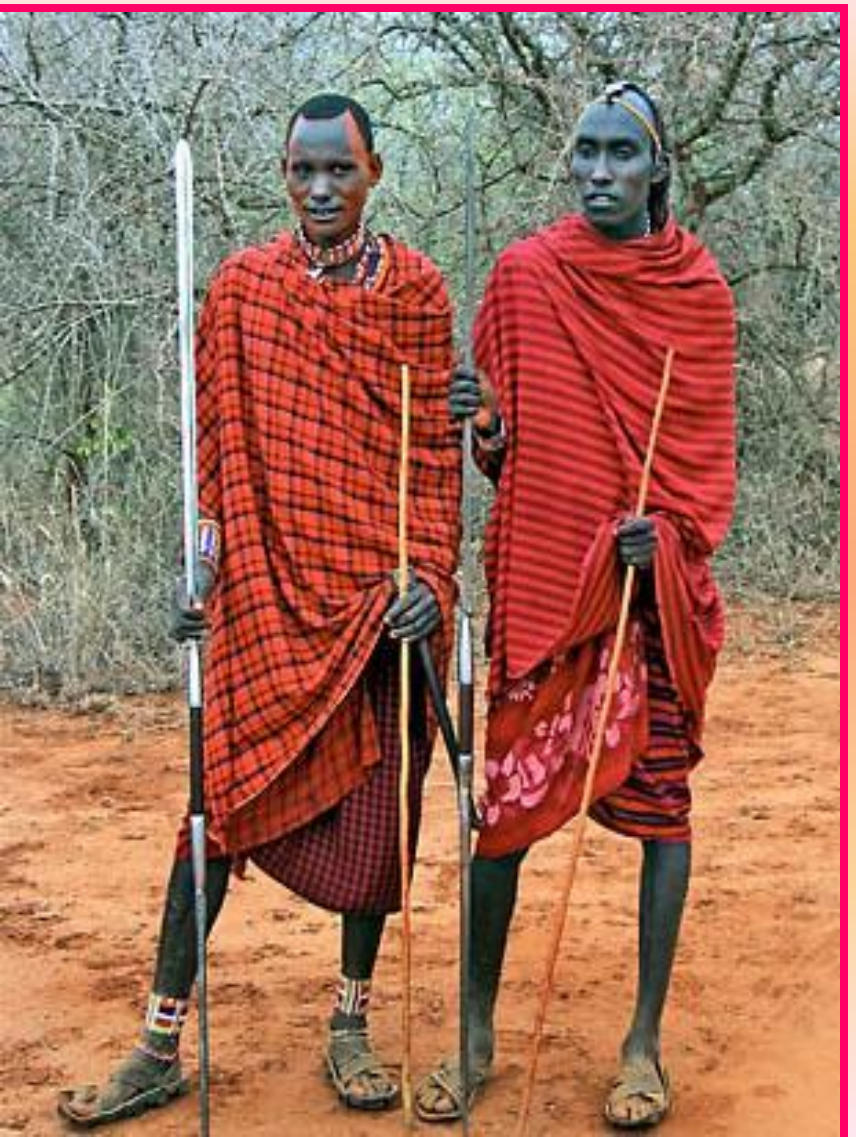

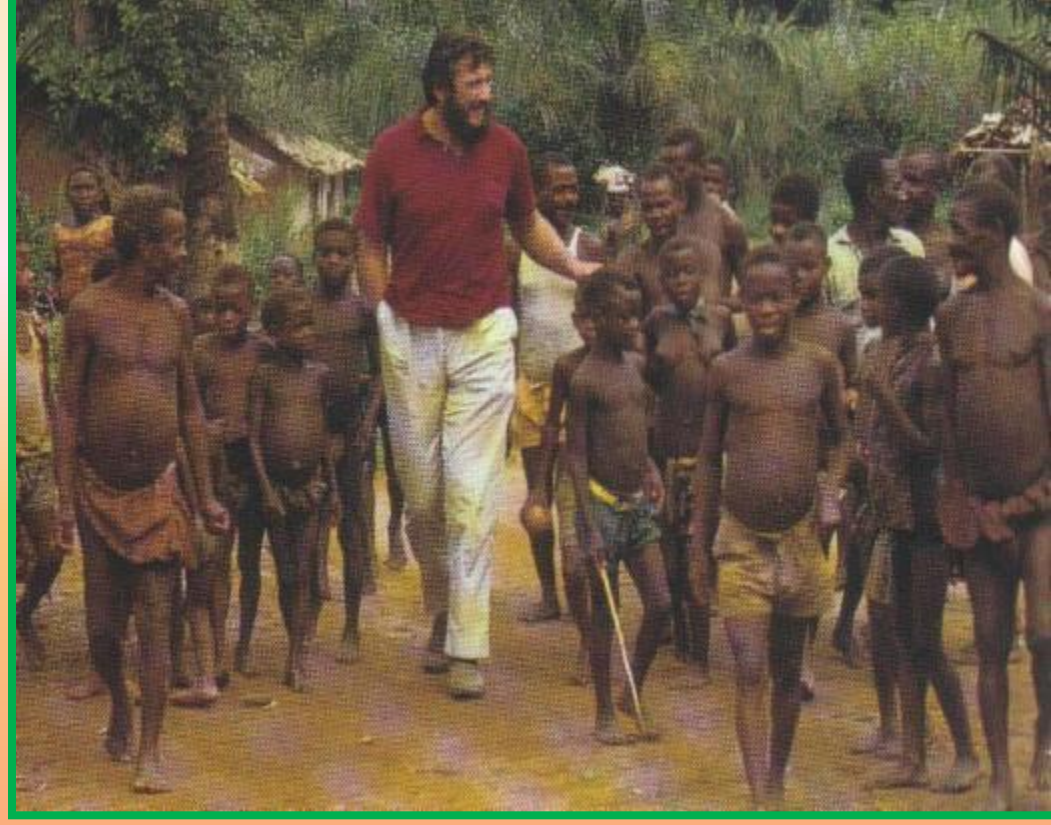

Тутси, хими	Солтүстік Африка саванналарында мекендейді. Ең бойшаң халық.
Пигмейлер	Экваторлық ормандарда мекендейді. Бойлары ең аласа халық.
Нилоттар	Ніл өзенінің жоғары және орта ағысында, шығыстағы көлдер маңында тұрады.
Бушмендер мен готтентоттар	Калахари шөлін қоныстанған.
Эфиоптар	Эфиопия таулы қыратын мекендейді.
Арабтар, берберлер	Солтүстік Африканы мекендейді.
Французтар	Жерорта теңізі жағалауында тұрады.
Африканерлер, ағылшындар	Оңтүстік Африкада тұрады. Нидерландыдан көшіп барғандардың ұрпақтары.

Пигмей

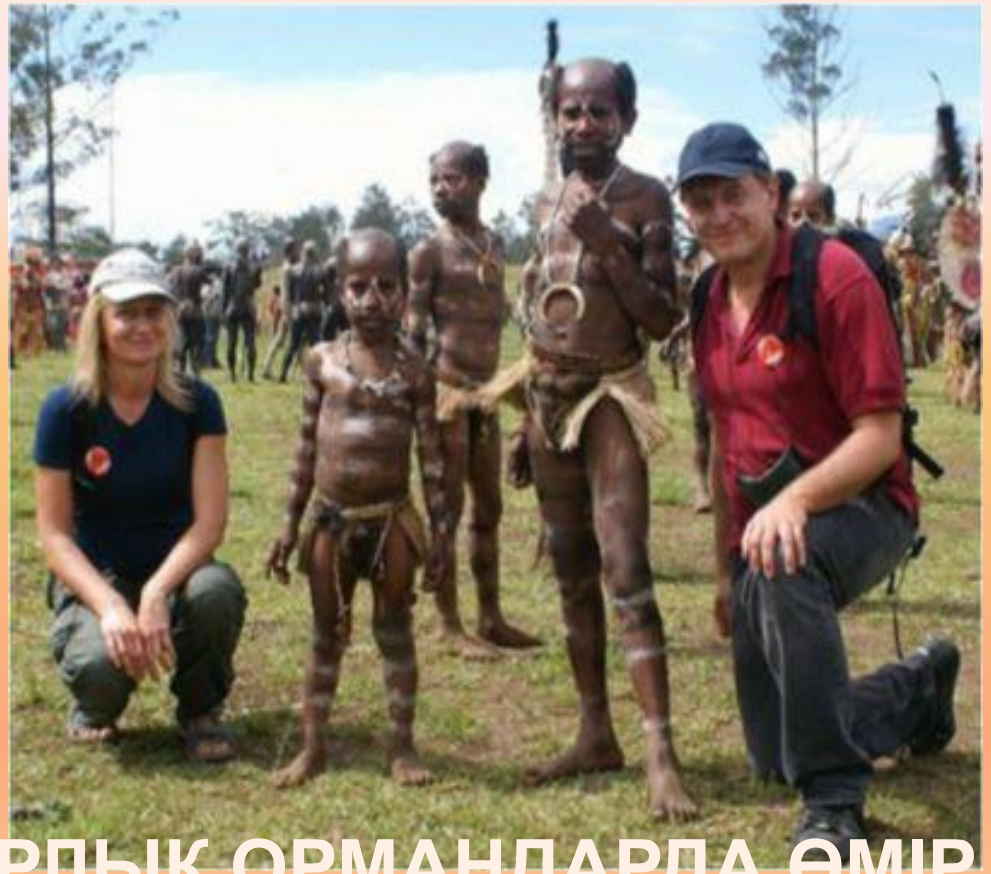

ЭКВАТОРЛЫҚ ОРМАНДАРДА ӨМІР СҮРЕТІН МАТЕРИКТІҢ ЕҢ ҚЫСҚА БОЙЛЫ АДАМДАРЫ-ПИГМЕЙЛЕР

Африка елінің тарихи-географиялық аймақтары

Батыс Африка

Солтүстік Африка

Орталық Африка

Оңтүстік Африка

Шығыс Африка

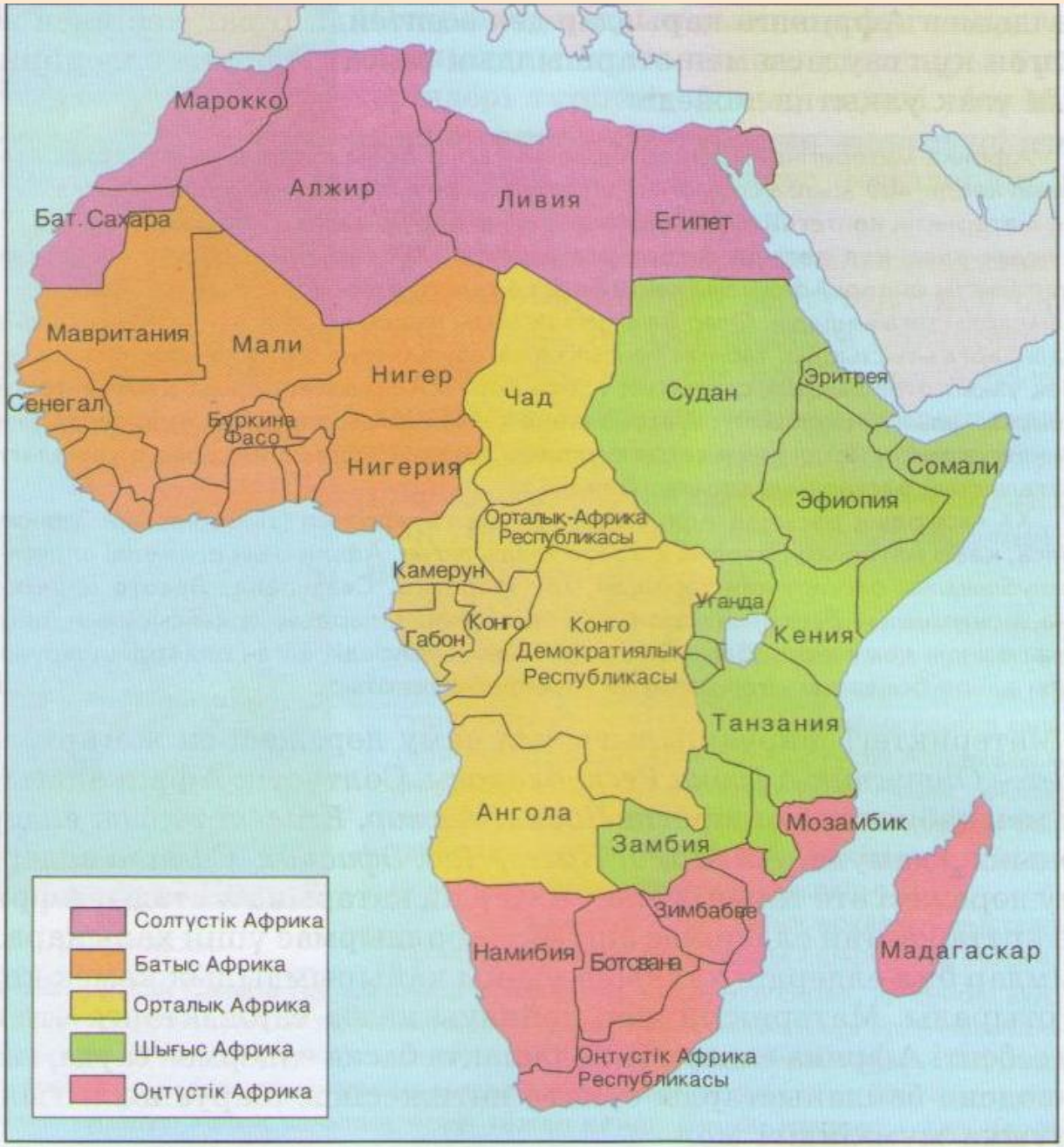

63-сурет. Африканың аймақтары мен елдері.

- *Елдері. Африка ежелден – ақ ғылым мен мәдениеттің ошағы ретінде белгілі. Африка жеріндегі Египет, Эфиопия, Гана тәрізді тәрізді ежелгі мемлекттерде қолөнер, сауда, құрылыс ісі өркедеп, дүниежүзілі мәдениеттің дамуына айтарлықтай үлес қосқан.*

- *Солтүстік Африка елдері.*

Жерорта теңізі жағалауы мен Сахара шөлінің солтүстік бөлігін қамтиды. Солтүстік Африка аймағының құрамына Алжир, Либия, Египет, Марокко, Батыс Сахара, Тунис елдері кіреді.

Африканың аймақтары мен елдері

Африканың аймақтары мен елдері

Батыс, Шығыс және Оңтүстік Африка елдері.

- Батыс Африка елдері.
- Кабо-Верде
- Сенегал
- Гамбия
- Гвинея – Бисау
- Гвинея
- Сьерра- Леоне
- Либерия
- Кот-д-Ивуар
- Гана
- Того
- Бенин
- Нигерия
- Буркино – Фасо
- Нигер
- Мали
- Мавритаия

- Шығыс Африка елдері.
- Судан
- Эритрея
- Эфиопия
- Джибути
- Сомали
- Уганда
- Кения
- Руанда
- Бурунди
- Танзания
- Замбия
- Малави

- *Оңтүстік Африка елдері.*
- *Намибия*
- *Ботсвана*
- *Зимбабве*
- *Мозамбик*
- *Оңтүстік Африка Республикасы*
- *Свазиленд*
- *Лесото*
- *Мадагаскар*

Аймақтағы алдыңғы қатары елдердің бірі – Оңтүстік Африка Республикасы шаруашылығының даму дәрежесі жөнінен дүние жүзінде жетекі орындардың бірін иеленеді.

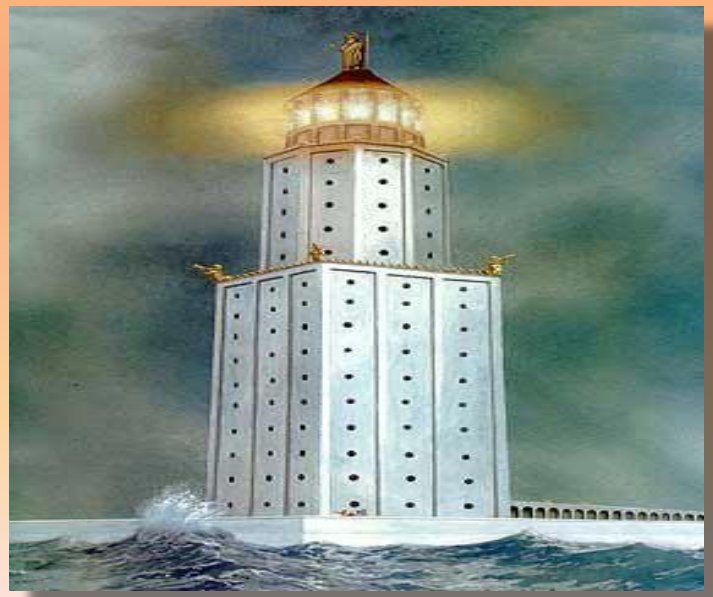

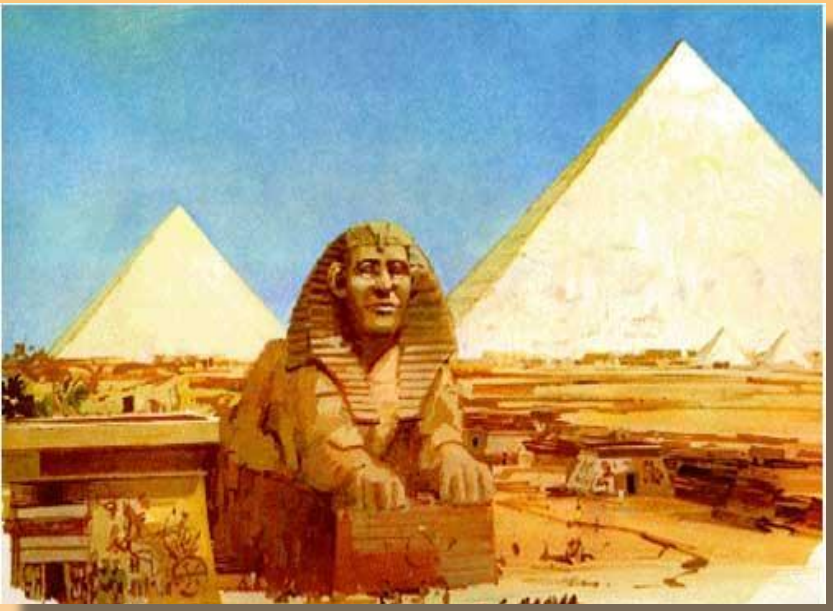

Египеттегі ежелгі пирамидалар, Александрия шам-шырағы (маягі) “Әлемнің жеті кереметінің” қатарына жатады.

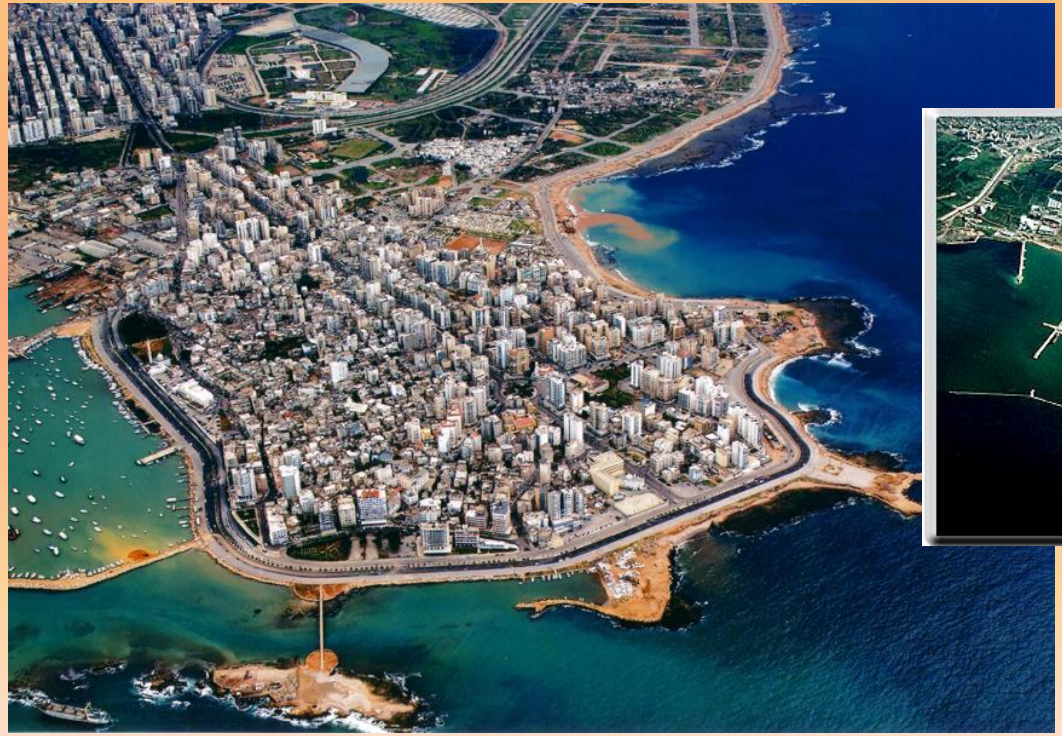

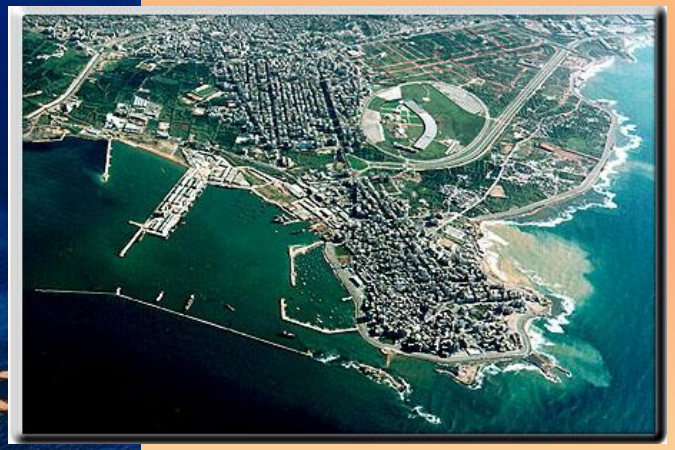

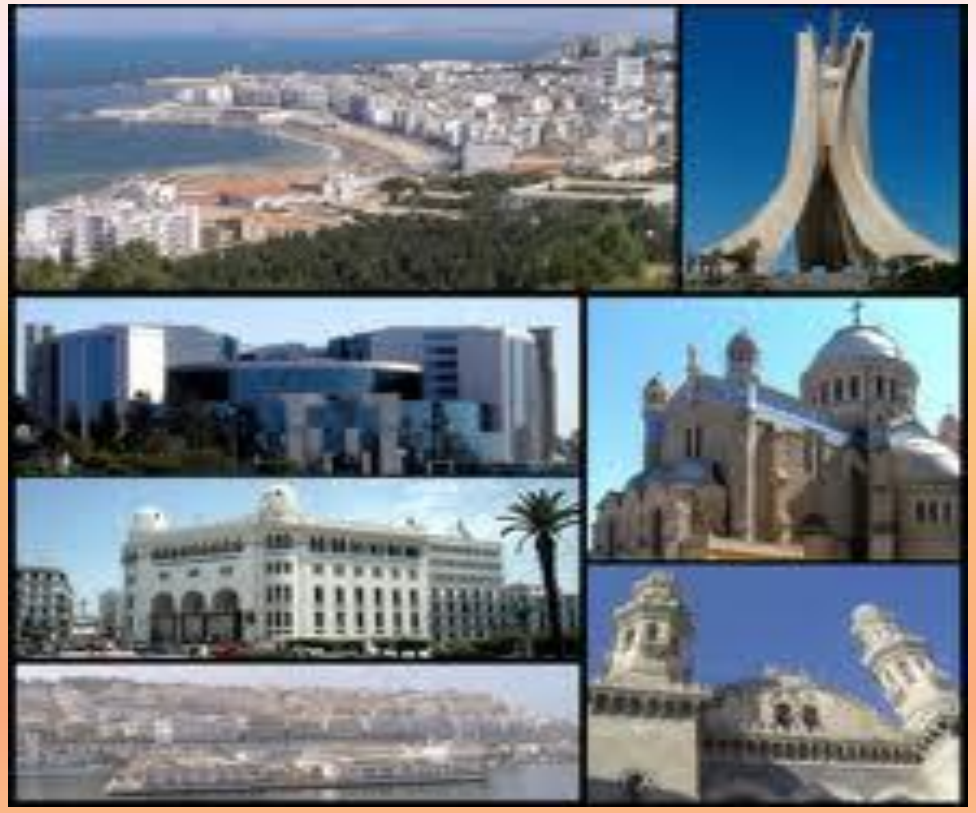

Жерорта теңізінің жағалауындағы ірі портты қалалар: Касабланка, Рабат, Александрия, Триполи, Алжир, Тунис

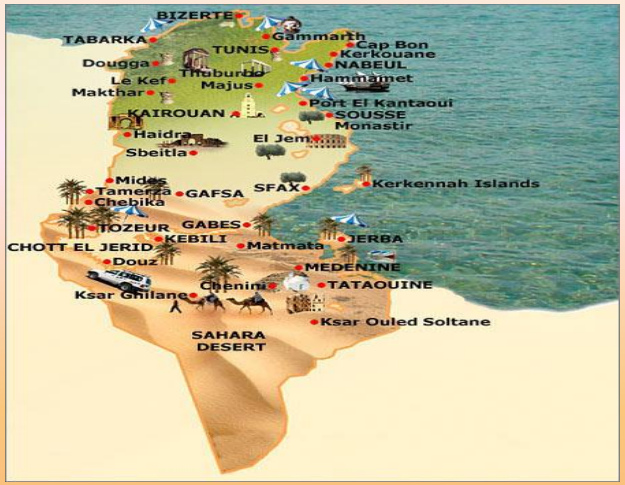
BIZERTE
TABARKA
Gammarth
Cap Bon
Kerkouane
TUNIS
NABEUL
Dougga
Thuburbo
Majus
Hammamet
Le Kef
Makthar
Port El Kantaoui
KAIROUAN
SOUSSE
Monastir
Haidra
El Jem
Sbeitla
Midès
Tameraa
GAFSA
SFAX
Kerkennah Islands
Chebika

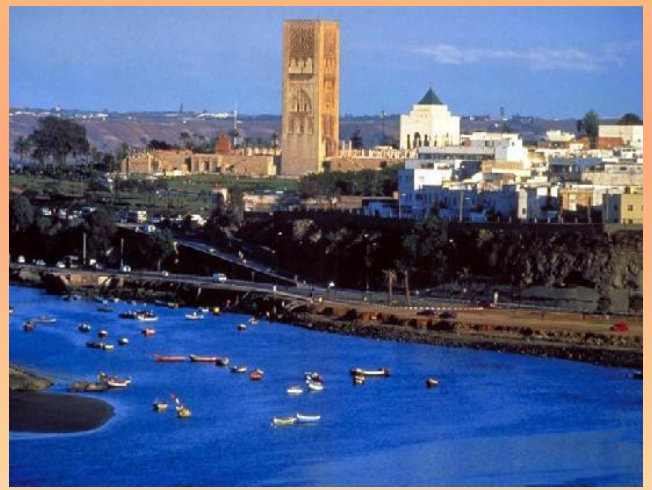

TOZEUR
GABES
KEBILI
JERBA
CHOTT EL JERID
Matmata
Douz
MEDENINE
Chenini
TATAOUINE
Ksar Ghilane
Ksar Ouled Soltane
SAHARA
DESERT

Үйге тапсырма

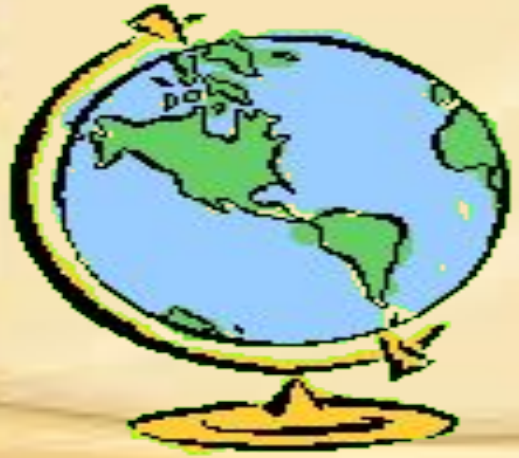

Мазмұндау. Кескін картаға Африка халқының орналасуын түсіру.

Сабақ аяқталды!
Сау болыңыздар!