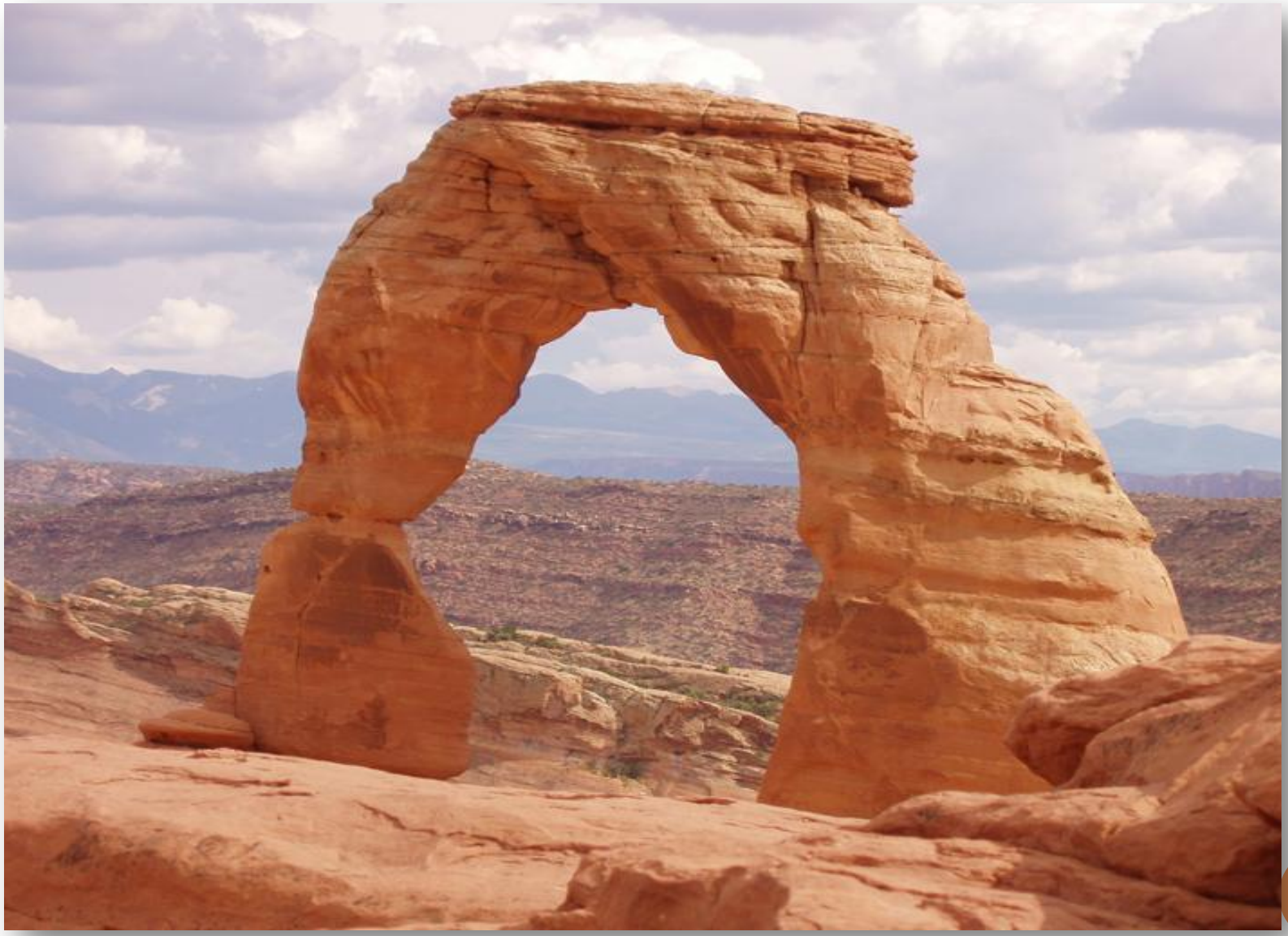

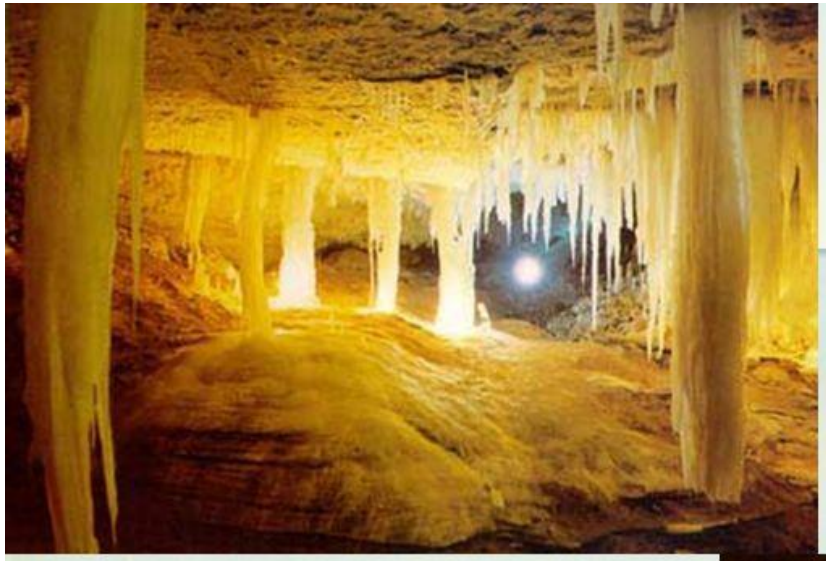

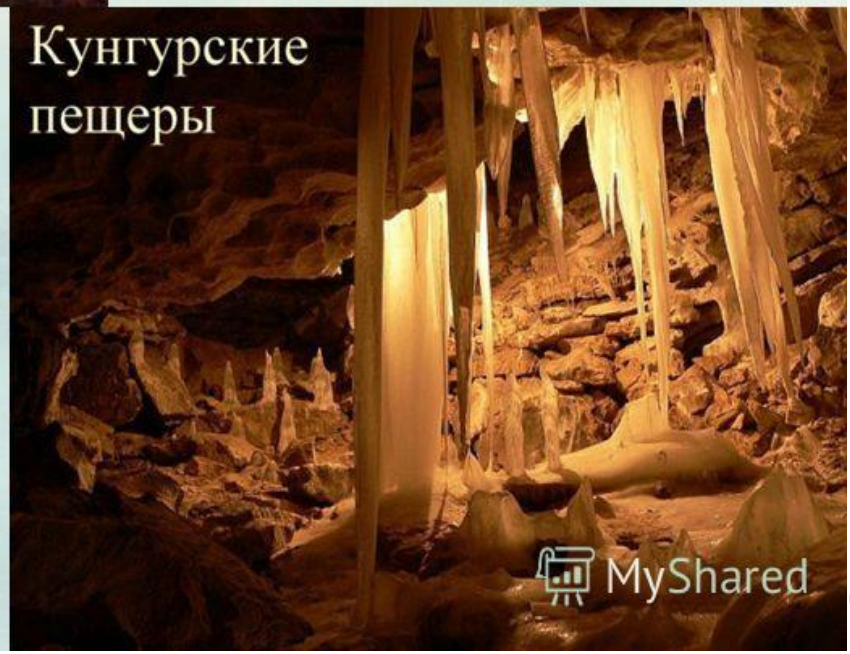
Кунгурские
пещеры
MyShared

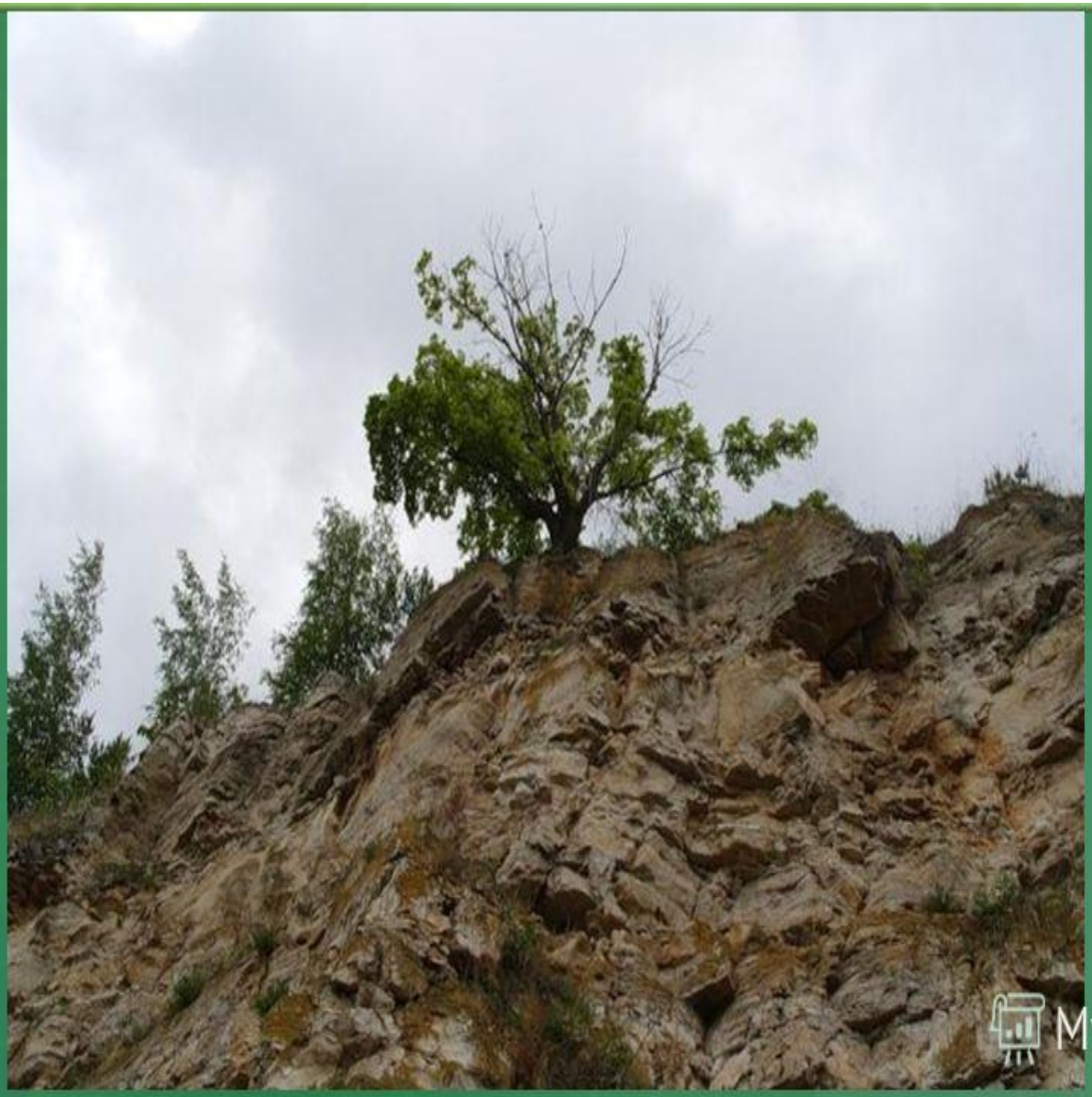
MyShared

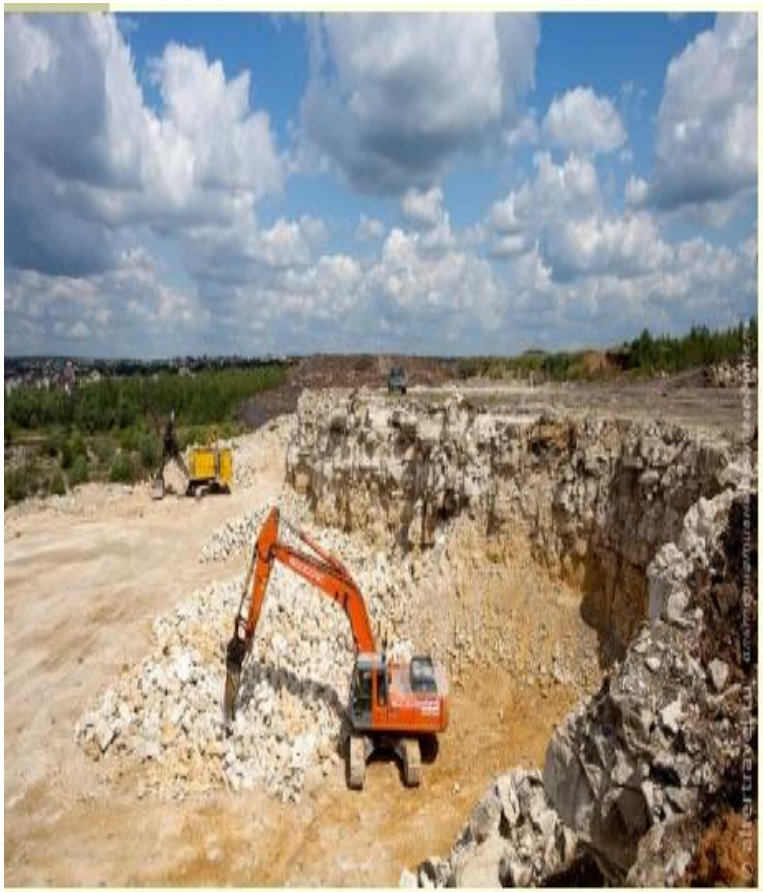

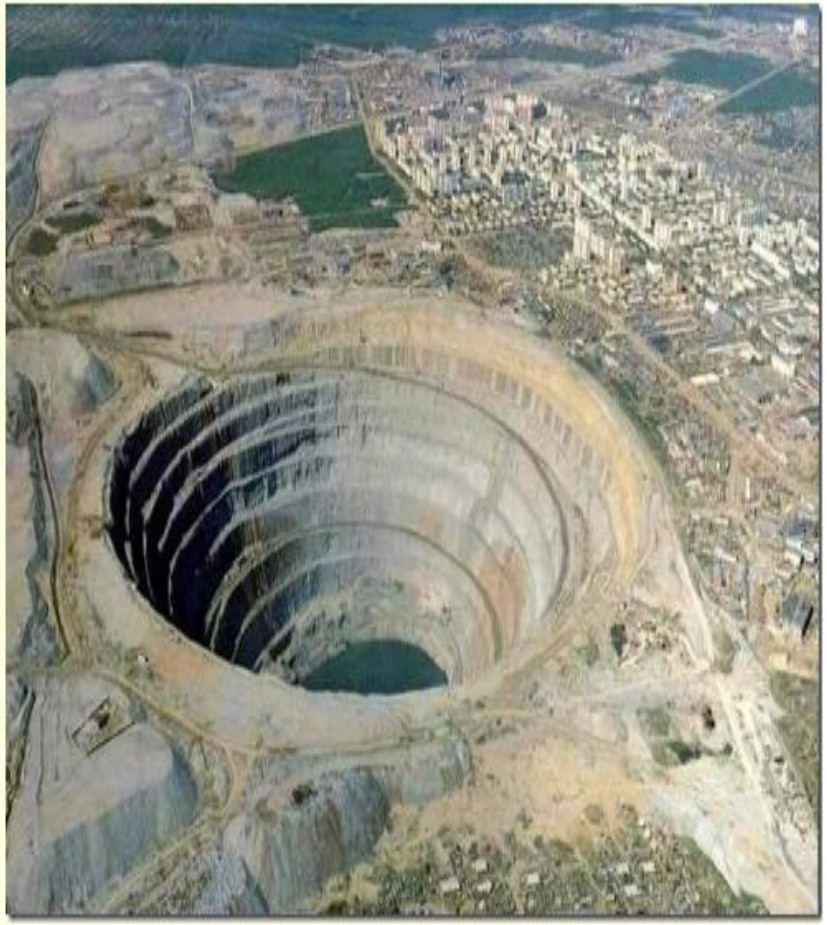

Рельеф земной поверхности. Горы суши.

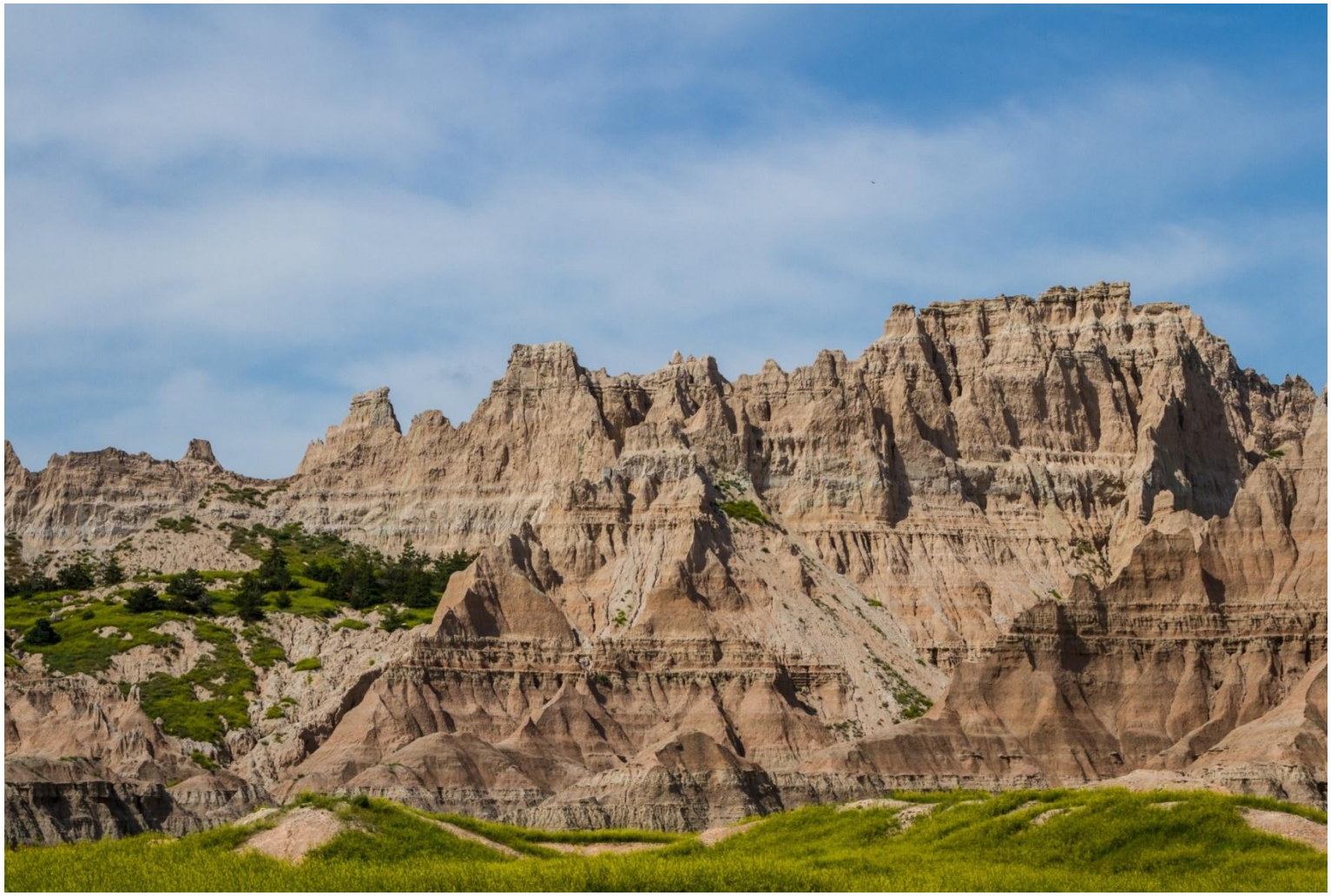

1. Какие две группы сил формируют рельеф земной поверхности?
2. Какие элементы выделяют в горном хребте?
3. Что называют горами?
4. Какие группы образуют горы по высоте?
5. Научится определять и описывать географическое положение гор.

Рельеф гор

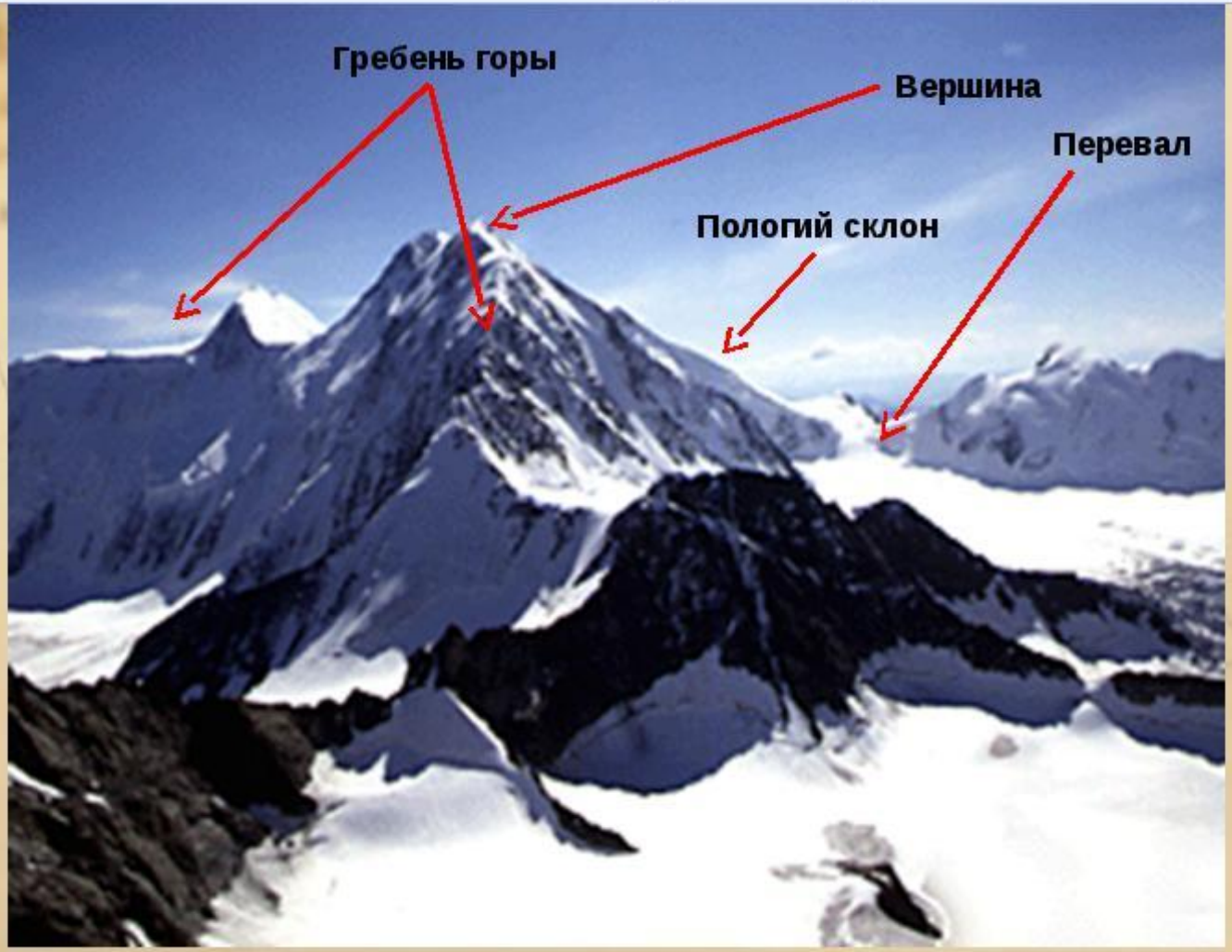

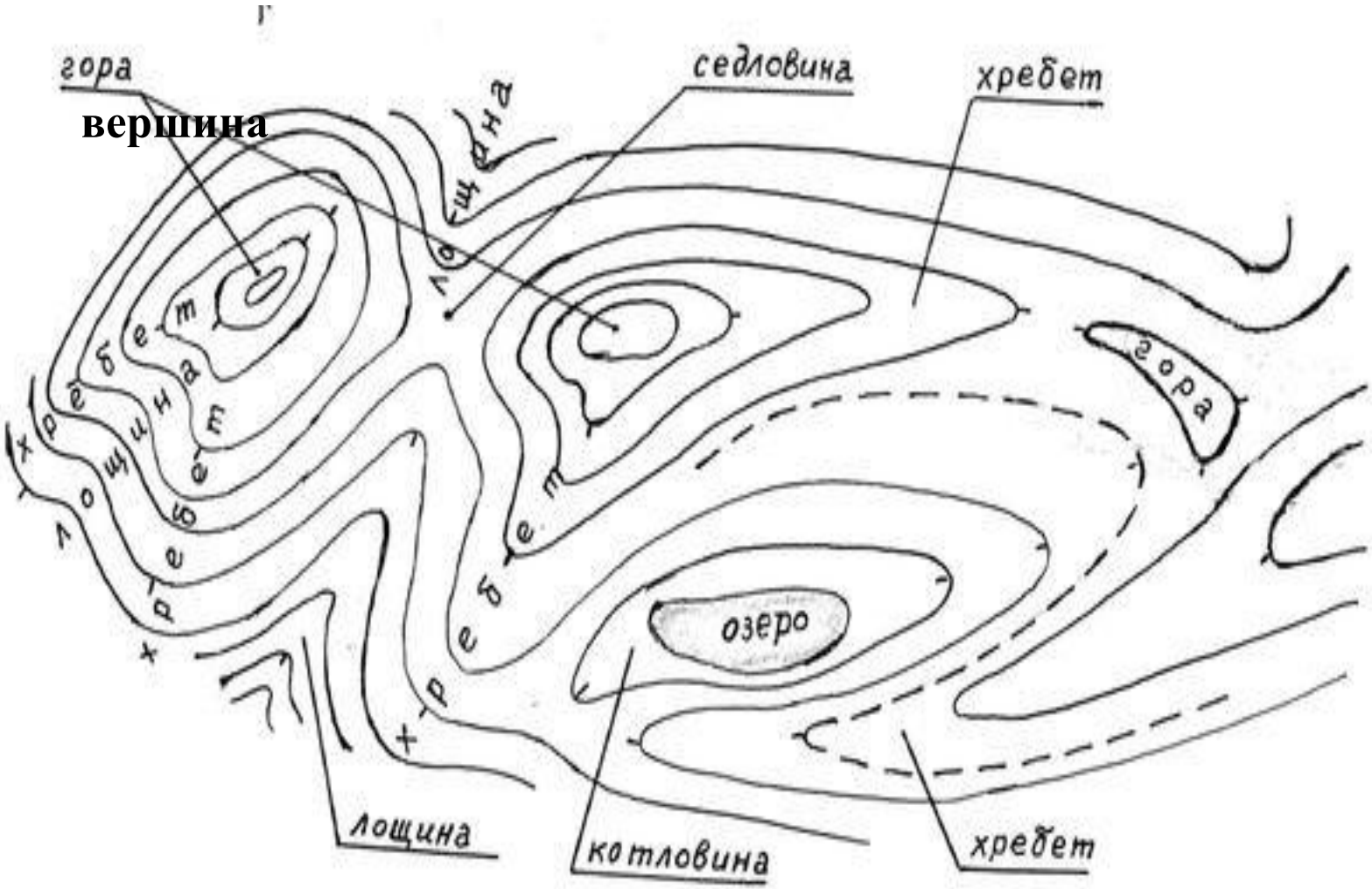
гора
вершина
седловина
хребет
лощина
гора
озеро
лощина
котловина
хребет

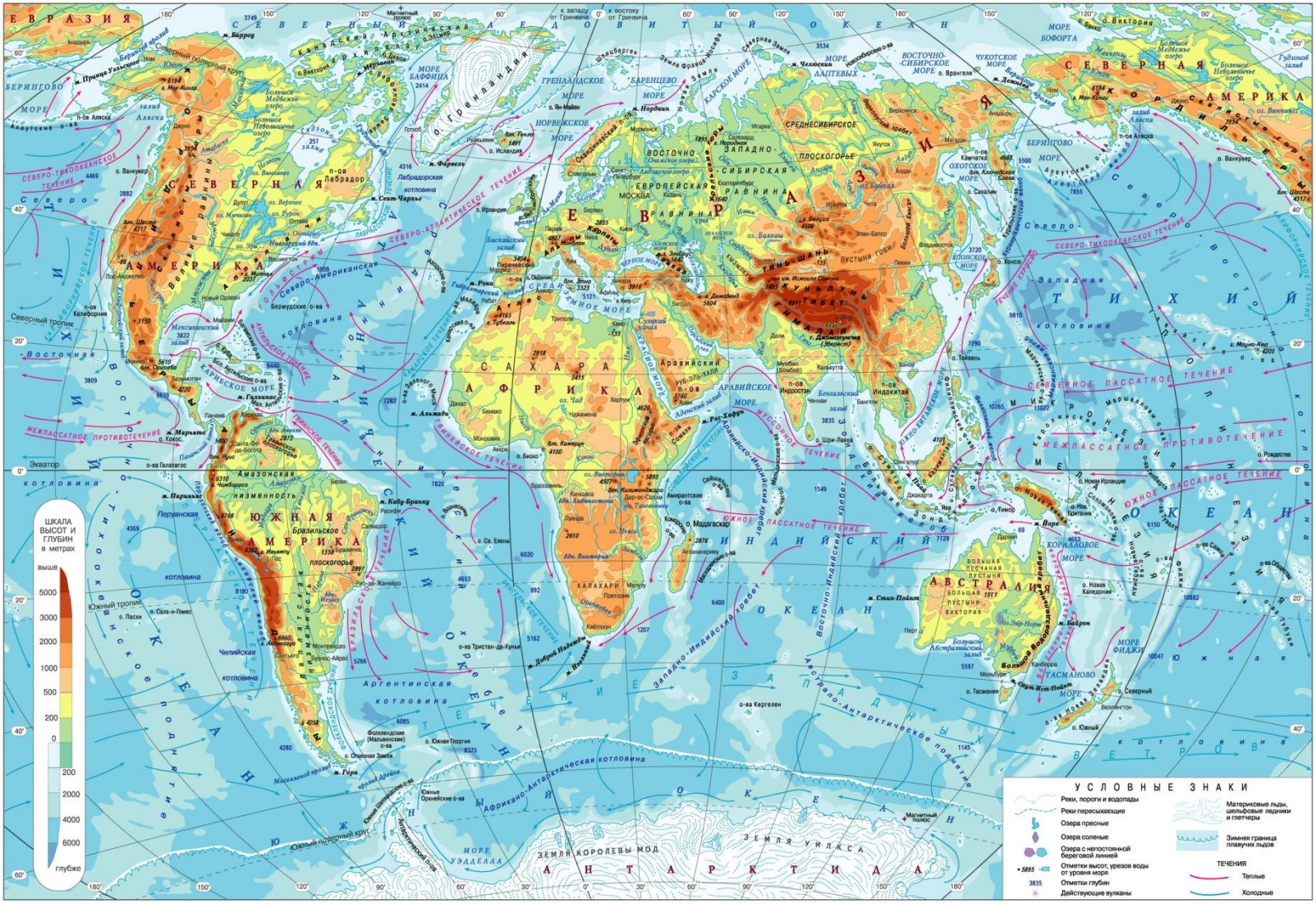
ЕВРАЗИЯ
СЕВЕРНАЯ АМЕРИКА
ЮЖНАЯ АМЕРИКА
АФРИКА
АВСТРАЛИЯ
АНТАРКТИДА
САХАРА
ТИБЕТ
ГИМАЛАИ
ТЯНЬШАНЬ
КУНЬЛУНЬ
ГРЕНЛАНДИЯ
ВОСТОЧНО-ЕВРОПЕЙСКАЯ РАВНИНА
ЗАПАДНО-СИБИРСКАЯ РАВНИНА
СРЕДНЕСИБИРСКОЕ ПЛОСКОГОРЬЕ
ВОСТОЧНО-СИБИРСКОЕ МОРЕ
ЧУКОТСКОЕ МОРЕ
МОРЕ БОФОРТА
БЕРИНГОВО МОРЕ
ОХОТСКОЕ МОРЕ
ЯПОНСКОЕ МОРЕ
ЖЕЛТОЕ МОРЕ
ЧЕРНОЕ МОРЕ
КАСПИЙСКОЕ МОРЕ
АРАВИЙСКОЕ МОРЕ
БАРЕНЦЕВО МОРЕ
КАРСКОЕ МОРЕ
ГРЕНЛАНДСКОЕ МОРЕ
МОРЕ БАФФИНА
НОРВЕЖСКОЕ МОРЕ
МОРЕ ТАСМАНОВО
МОРЕ ФИДЖИ
КОРАЛЛОВОЕ МОРЕ
ЗЕМЛЯ КОРОЛЕВЫ МОД
ЗЕМЛЯ УИЛКСА
МОРЕ УЭДЕЛЛА
ТИХИЙ ОКЕАН
АТЛАНТИЧЕСКИЙ ОКЕАН
ИНДИЙСКИЙ ОКЕАН
Экватор
Северный тропик
Южный тропик
Северный полярный круг
Южный полярный круг
Магнитный полюс
ШКАЛА ВЫСОТ И ГЛУБИН в метрах
выше
5000
3000
2000
1000
500
200
0
200
2000
4000
6000
глубже
УСЛОВНЫЕ ЗНАКИ
Реки, пороги и водопады
Реки пересыхающие
Озера пресные
Озера соленые
Озера с непостоянной береговой линией
Отметки высот, урезов воды от уровня моря
Отметки глубин
Действующие вулканы
Материковые льды, шельфовые ледники и ледники
Зимняя граница плавучих льдов
ТЕЧЕНИЯ
Теплые
Холодные

Классификация по высоте

Высочайшие (более 8000 м)

Высокие (более 2000 м)

Средние (от 1000 до 2000 м)

Низкие (до 1000 м)

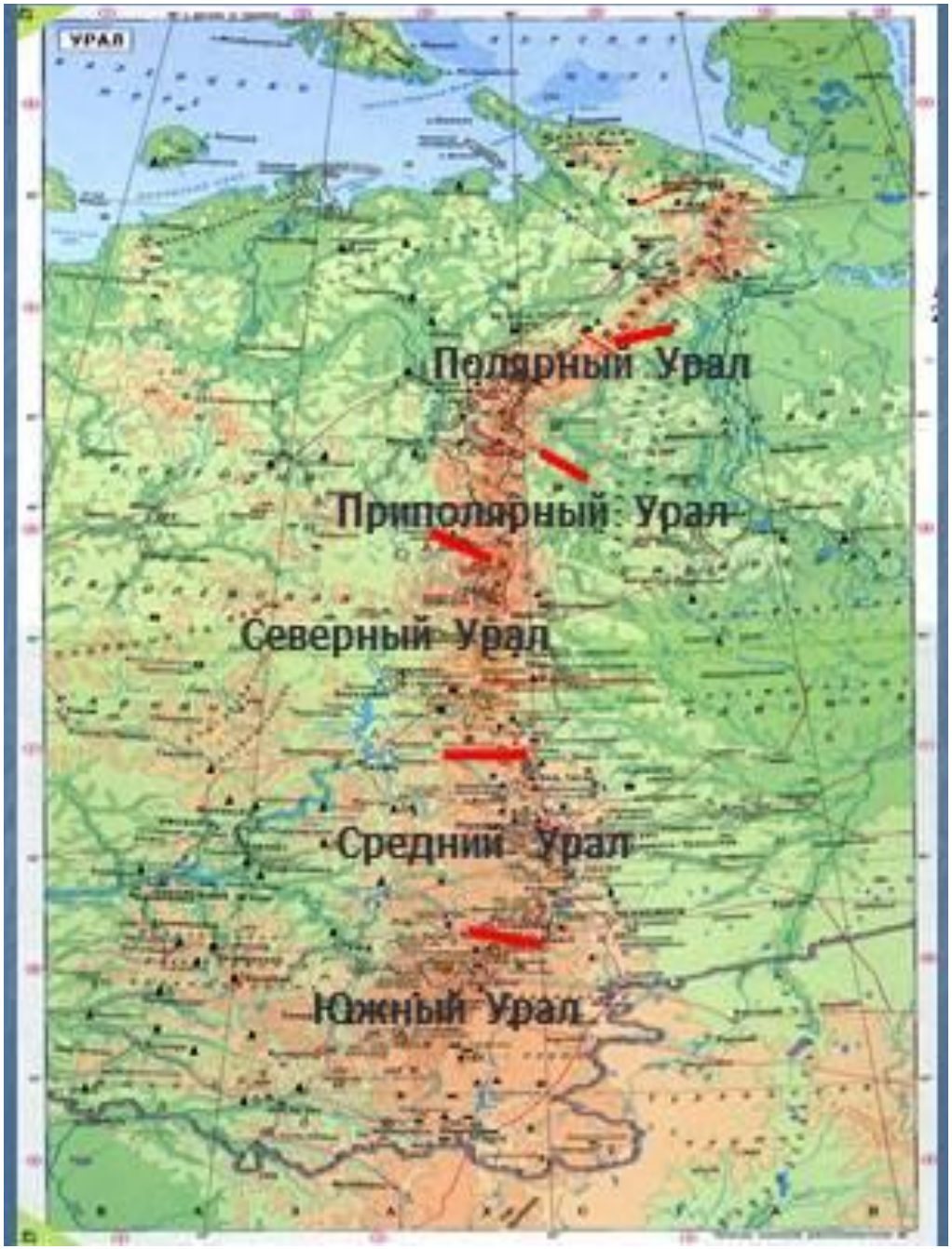
УРАЛ
Полярный Урал
Приполярный Урал
Северный Урал
Средний Урал
Южный Урал

Высочайшие горы мира – Гималаи

Составление плана описания Гималаев

Рабочая тетрадь стр. 56 задание №3

Укажите последовательность пунктов плана.

Домашнее задание

§ 21 вопросы 1. 2. 5. 6 стр. 112

Рабочая тетрадь стр. 56 описание географического положения Анд. стр. учебника 112.