МИРОВОЙ ОКЕАН И ЕГО ЧАСТИ

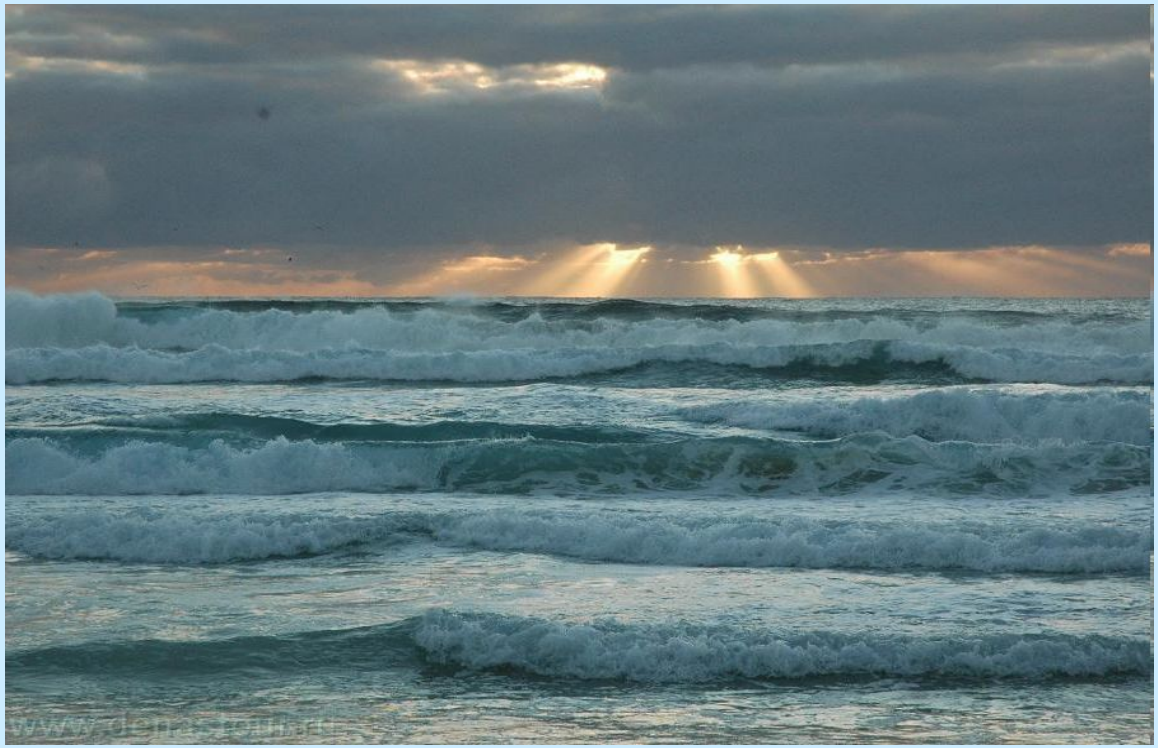

Презентацию подготовила
Флюстова Татьяна Юрьевна
учитель ГБОУ Гимназии №45
Отделения надомного обучения

Цель урока: изучение частей Мирового океана

ЗАДАЧИ:

- Познакомиться с понятиями: материк, остров, полуостров, архипелаг, океан, море, залив, пролив;
- Описывать географическое положение морей;
- Продолжать формировать навыки работы с картами и атласом.

ЧАСТИ МИРОВОГО ОКЕАНА

- Океаны
- Моря
- Заливы
- Проливы

Сколько на Земле океанов?

Назови и покажи их на карте.

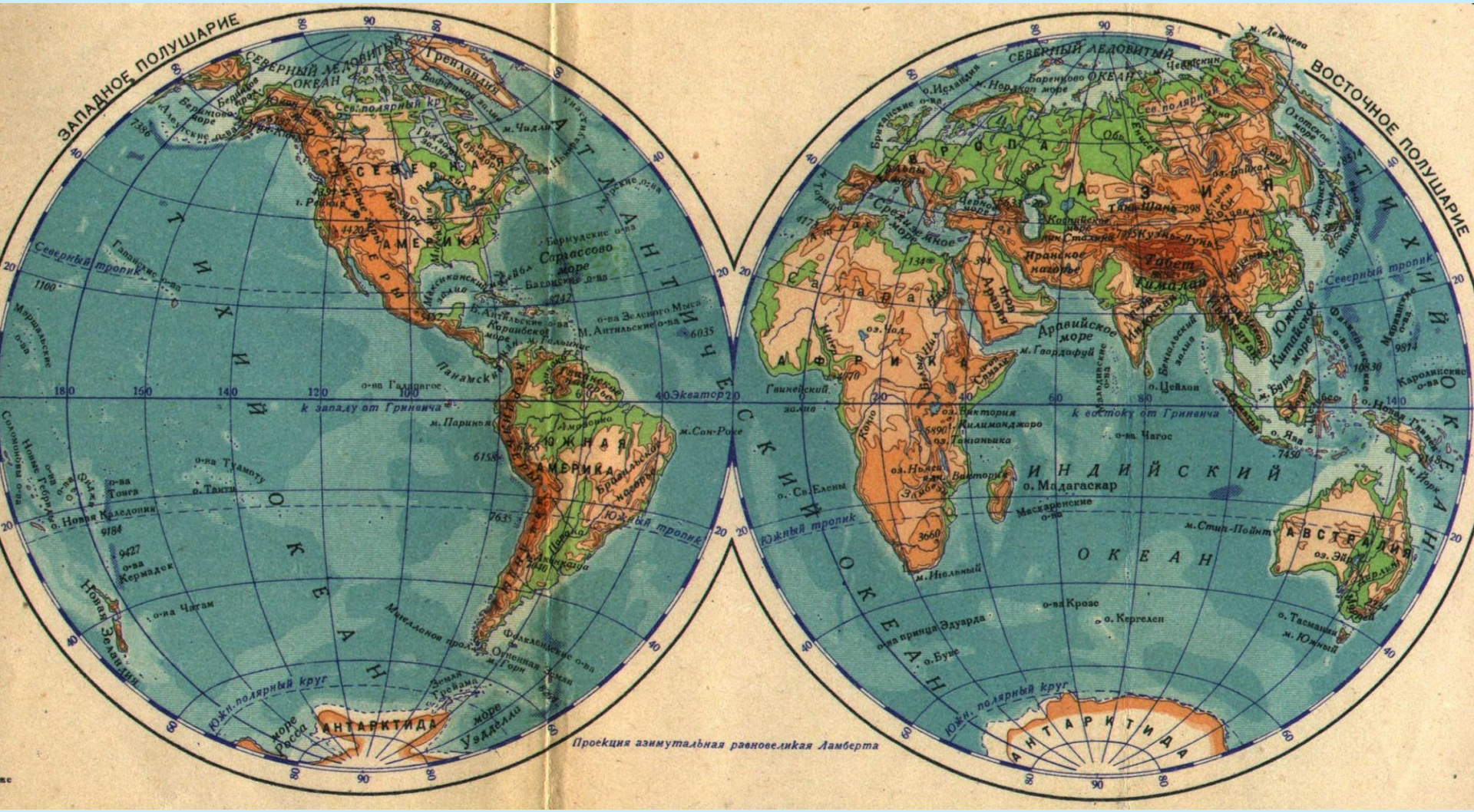

ОКЕАН – это огромное водное пространство, разделённое участками суши

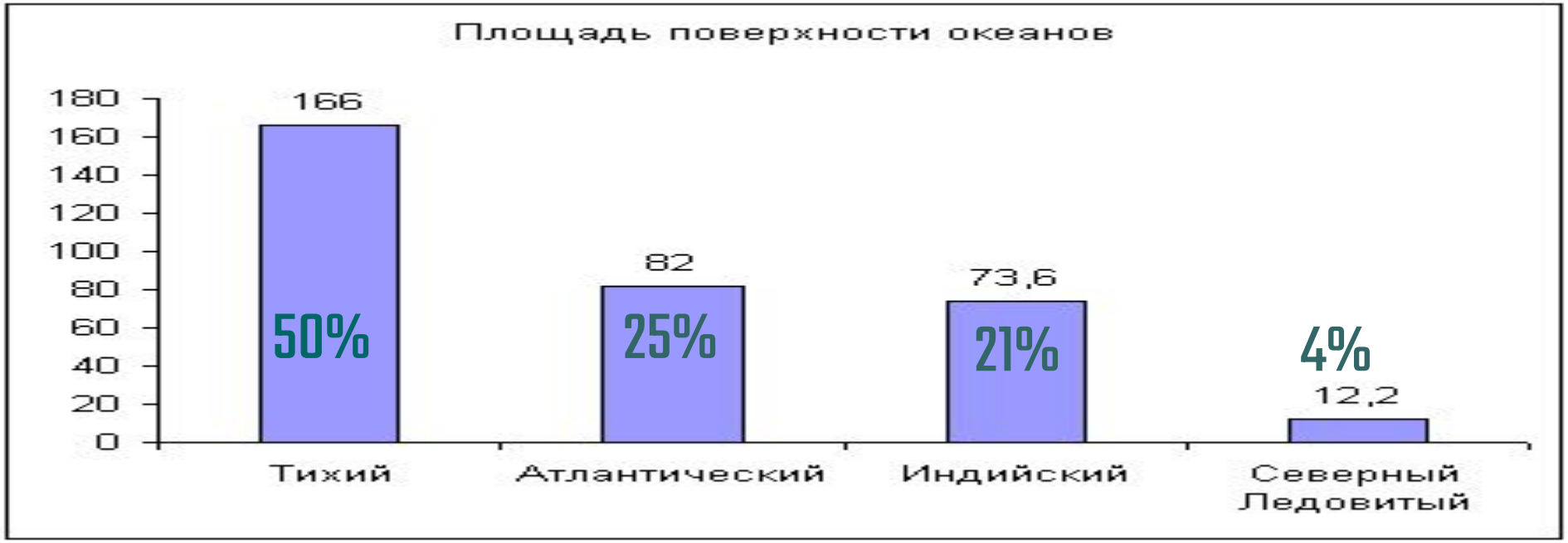

- **<u>Какие материки омывает:</u>** Тихий океан;
  Атлантический океан;
  Индийский океан;
  Северный Ледовитый океан.

МОРЕ – часть океана, отличающаяся от него свойствами воды, течениями, живущими в нем организмами

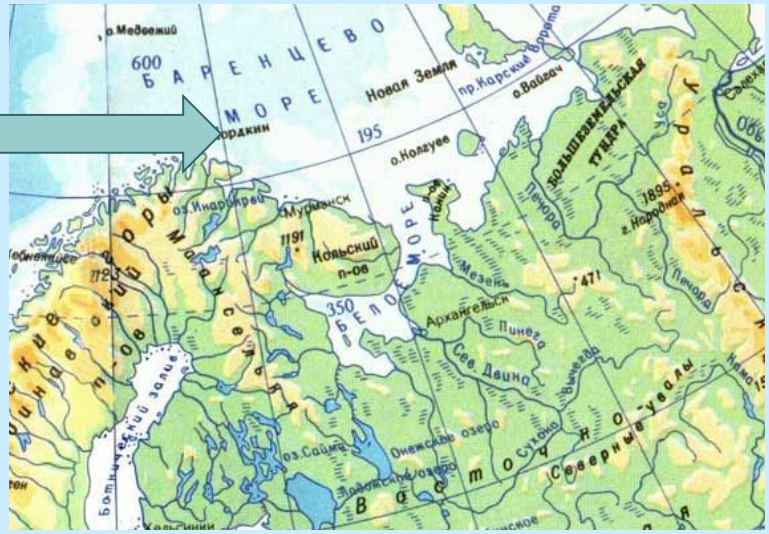

окраинное море - море, расположенное по окраинам материков.

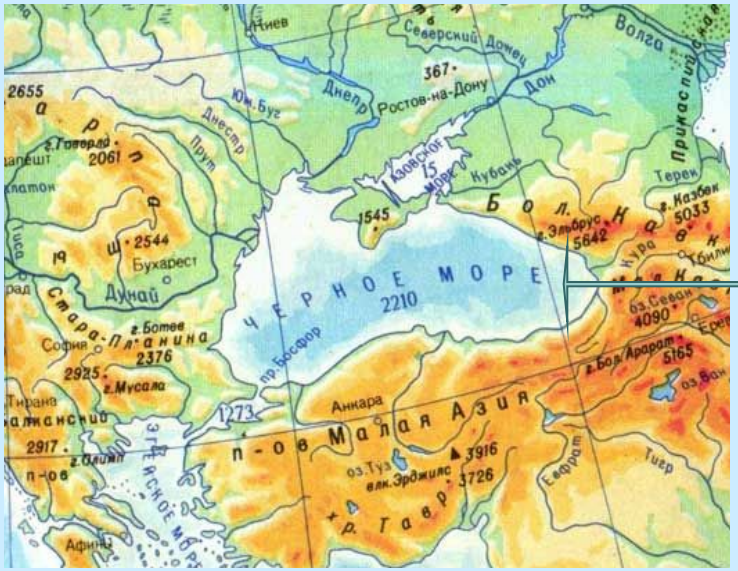

внутреннее море - море, далеко вдающееся в материк.

Найди на карта моря: 1.Чёрное. 5.Баренцево.
2.Красное. 6.Японское.
3.Средиземное. 7.Охотское.
4.Берингово. 8.Карибское.

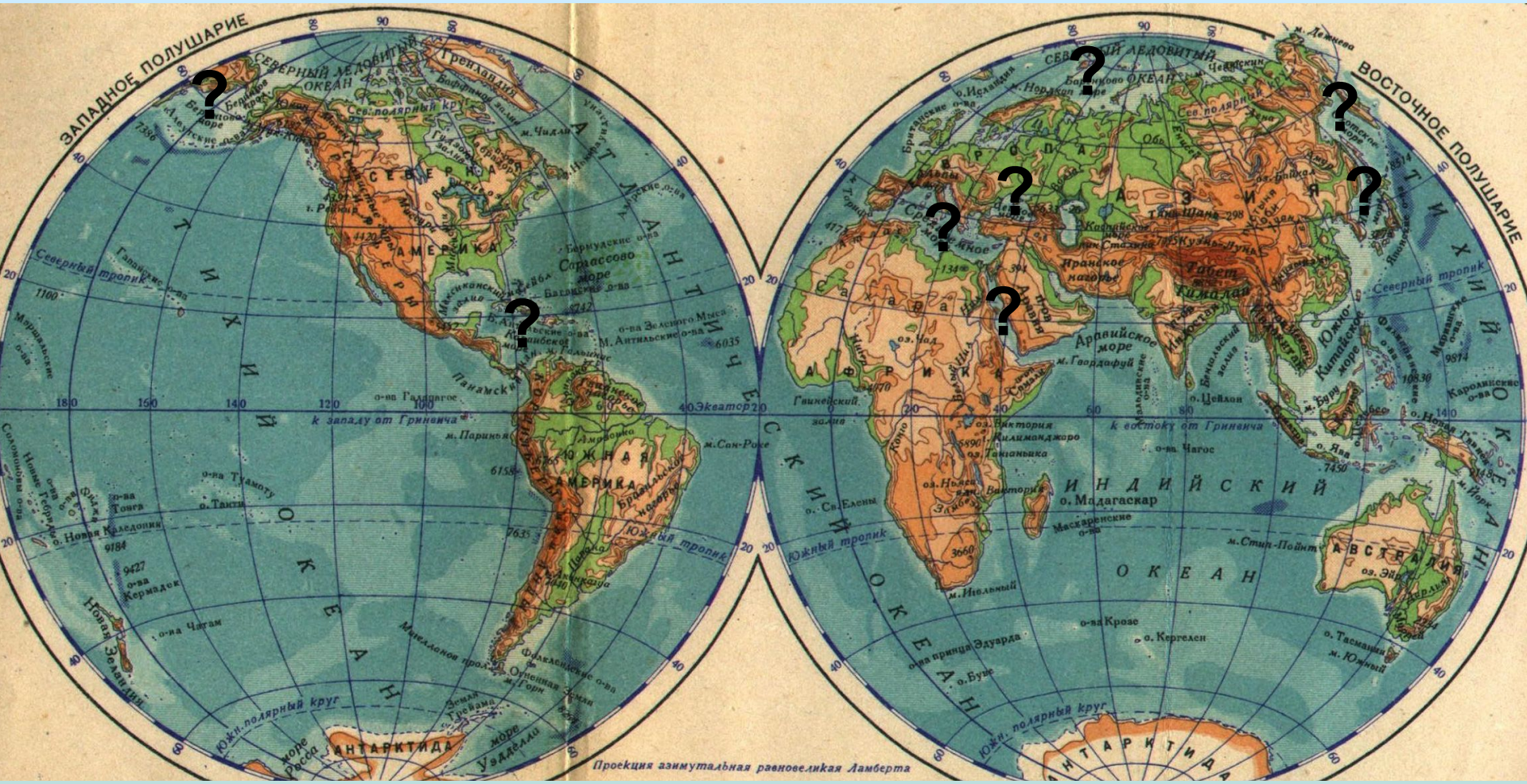

- **Определи какое море окраинное, внутреннее?**

ОПИСАНИЕ ГЕОГРАФИЧЕСКОГО ПОЛОЖЕНИЯ МОРЯ

План	Действия по пунктам плана
1. Название	1. Назвать и показать море, определить, к какому океану относится.
2.Географическое положение: а) в Мировом океане; б) относительно других географических объектов	2. Определить: а) в какой части океана находится; б) какой частью берега каких материков, островов омывает; какими проливами соединено с океанами и морями

I вариант - Средиземное море

II вариант – Красное море

ЗАЛИВ

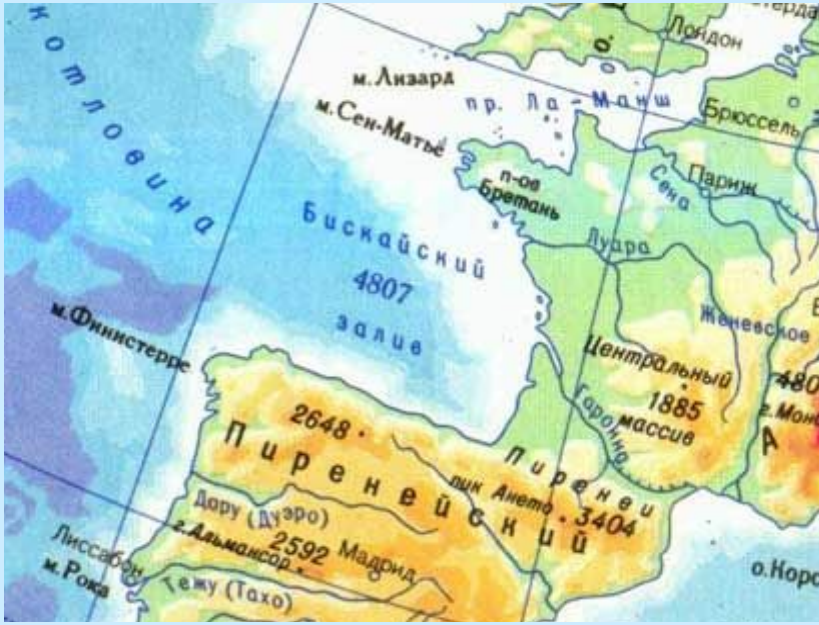

- Часть океана (моря), вдающаяся в сушу, но свободно сообщающаяся с океаном (морем).

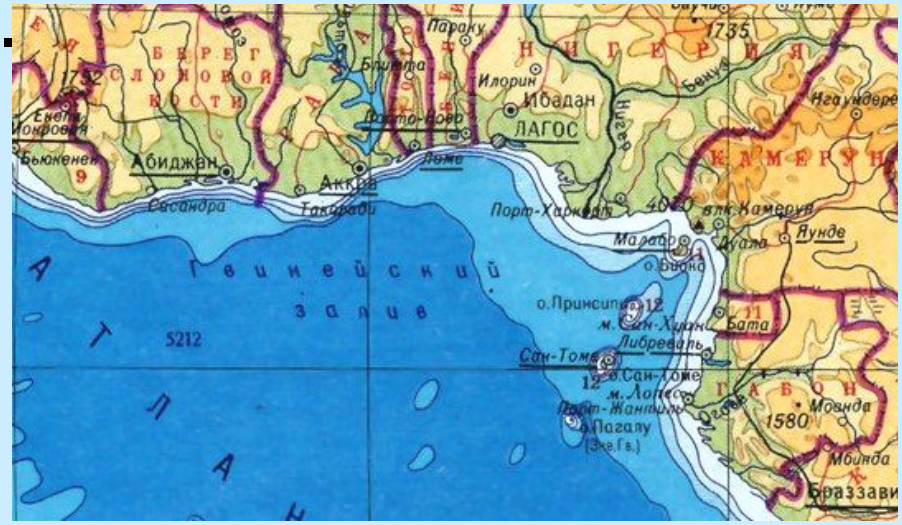

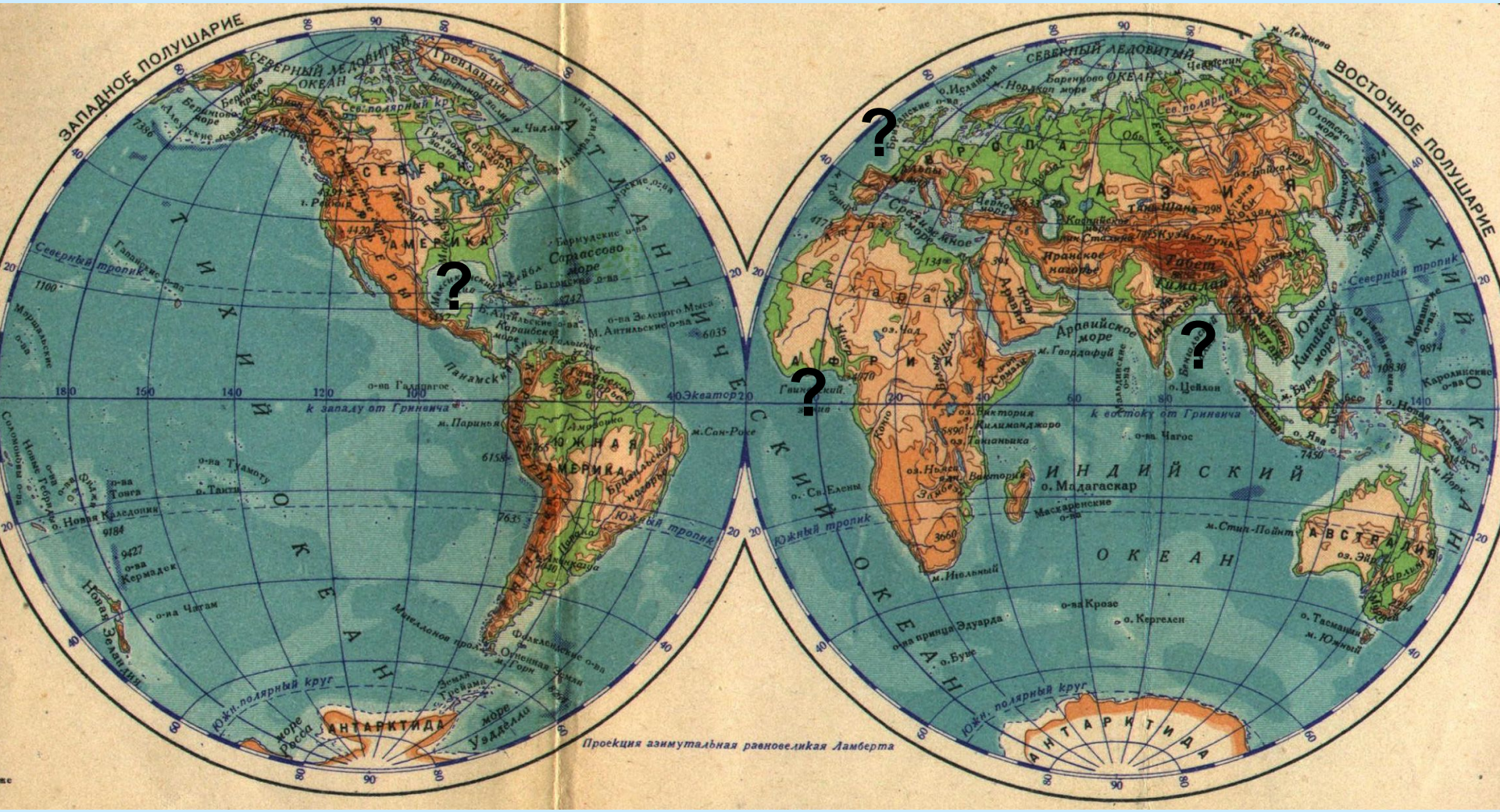

Найди на карте заливы:

1. Бенгальский.
2. Мексиканский.
3. Бискайский.
4. Гвинейский.

ПРОЛИВ

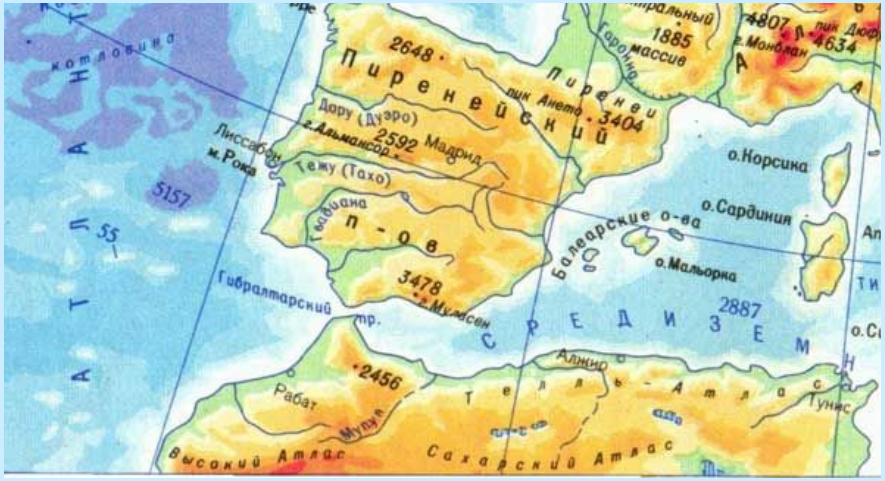

- Сравнительно неширокое водное пространство, ограниченное с двух сторон берегами материков или островов.

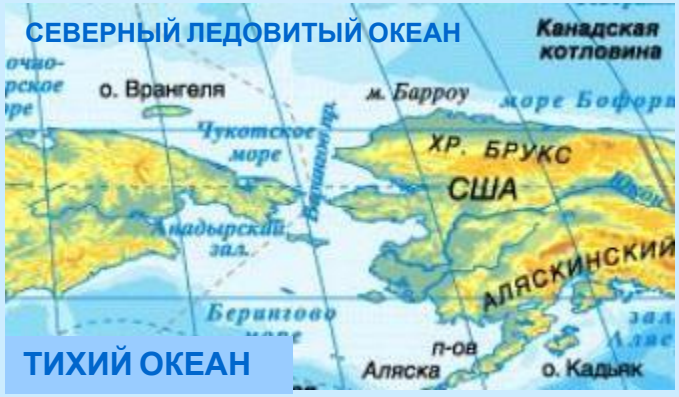

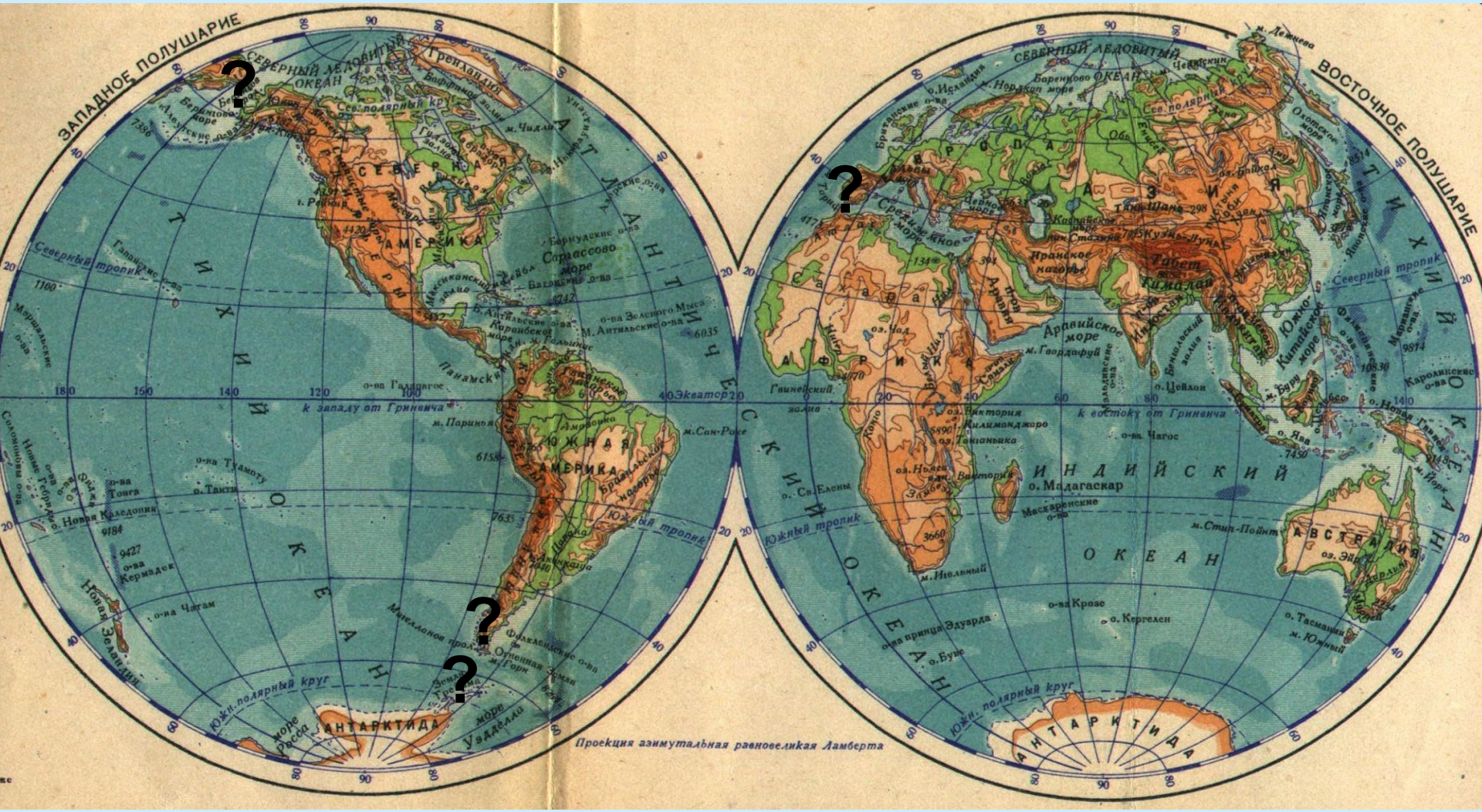

Найди на карте проливы: 1. Берингов.
2. Гибралтарский.
3. Магелланов.
4. Дрейка.

СУША В ОКЕАНЕ

- МАТЕРИКИ
- ОСТРОВА
- АРХИПЕЛАГИ
- ПОЛУОСТРОВА

Сколько на Земле материков? Назови и покажи их на карте.

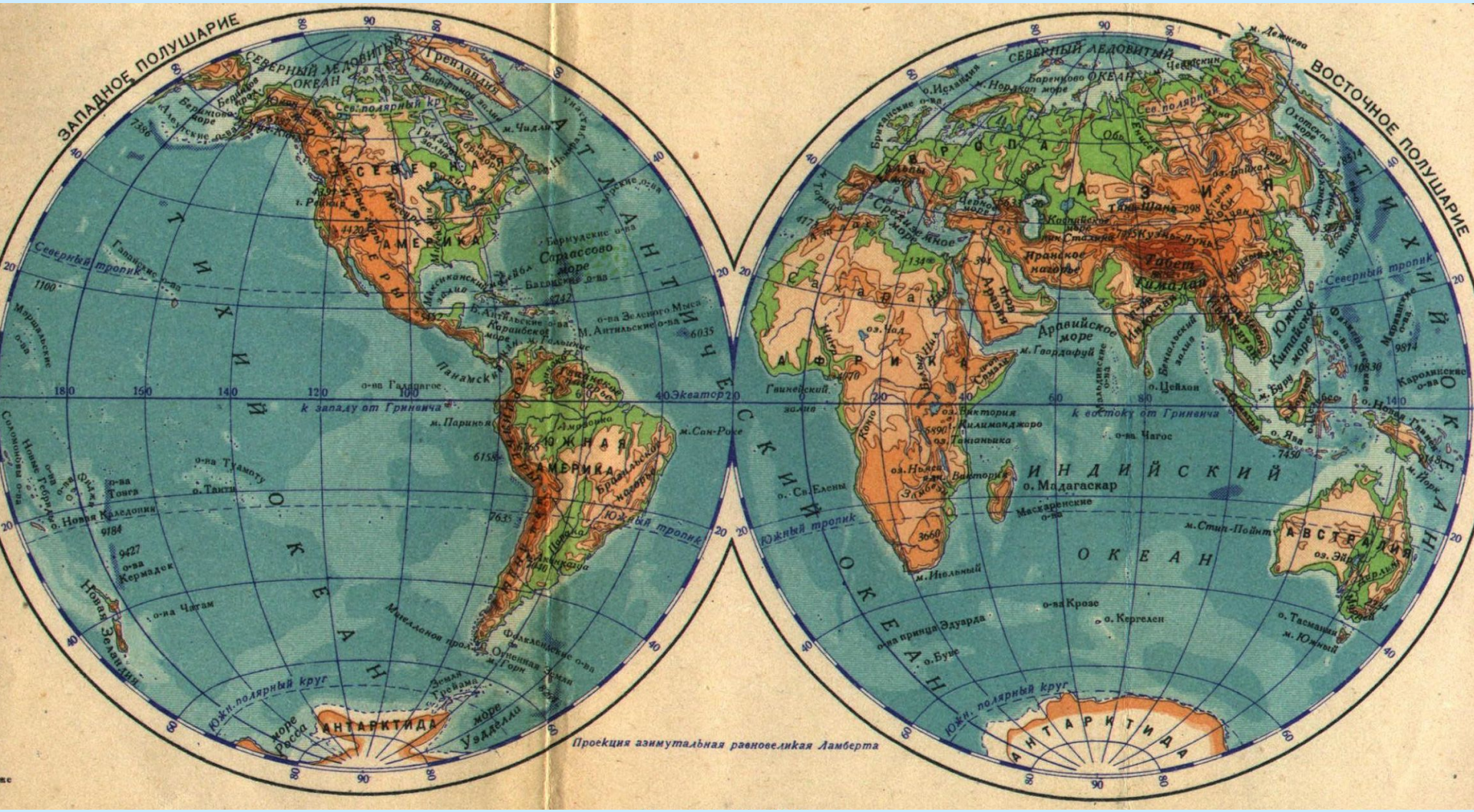
ЗАПАДНОЕ ПОЛУШАРИЕ
ВОСТОЧНОЕ ПОЛУШАРИЕ
СЕВЕРНЫЙ ЛЕДОВИТЫЙ ОКЕАН
Гренландия
Баффинова земля
Сев. полярный круг
СЕВЕРНАЯ АМЕРИКА
Мексиканский залив
Багамские о-ва
Большие Антильские о-ва
Малые Антильские о-ва
Панамский перешеек
ЮЖНАЯ АМЕРИКА
Бразильское нагорье
Патагония
Огненная Земля
Фолклендские о-ва
Мексиканский залив
Сарассово море
Гвиана
Амазонка
Ла-Плата
Анды
Тихий океан
Атлантический океан
Северный тропик
Экватор
Южный тропик
Южн. полярный круг
к западу от Гринвича
к востоку от Гринвича
Новая Земля
Новая Каледония
о-ва Тонга
о-ва Самоа
о-ва Чатам
о-ва Кермадек
о-ва Туамоту
о. Таити
Земля Грейама
Море Росса
Море Уэдделла
АНТАРКТИДА
Мексиканский залив
Гвинейский залив
Конго
Нигер
Нил
Сахара
Средиземное море
Красное море
Аравийское море
Аравийский полуостров
Иранское нагорье
Тибет
Гималаи
Тянь-Шань
Кунь-Лунь
Каспийское море
Аральское море
Индийский океан
Мадагаскар
Маскаренские о-ва
Сейшельские о-ва
Цейлон
Малые Зондские о-ва
Большие Зондские о-ва
Филиппинские о-ва
Японские о-ва
Курильские о-ва
Сахалин
Камчатка
Охотское море
Берингово море
Чукотское море
Лена
Обь
Енисей
Амур
Янцзы
Хуанхо
Меконг
Ганг
Инд
Тигр
Евфрат
Нил
Конго
Замбези
Оранжевая
Миссисипи
Миссуари
Колорадо
Ориноко
Парана
Уругвай
Ла-Плата
Амазонка
Тасманово море
Коралловое море
Большой Барьерный риф
Новая Гвинея
Новая Каледония
Новые Гебриды
Соломоновы о-ва
Фиджи
Тасмания
Новая Зеландия
Австралия
Большой Песчаный остров
Большой Невольничий остров
Большой Медвежий остров
Большой Соленый остров
Большой Рыбный остров
Большой Слонов остров
Большой Ледяной остров
Большой Ледяной остров
Большой Ледяной

МАТЕРИК

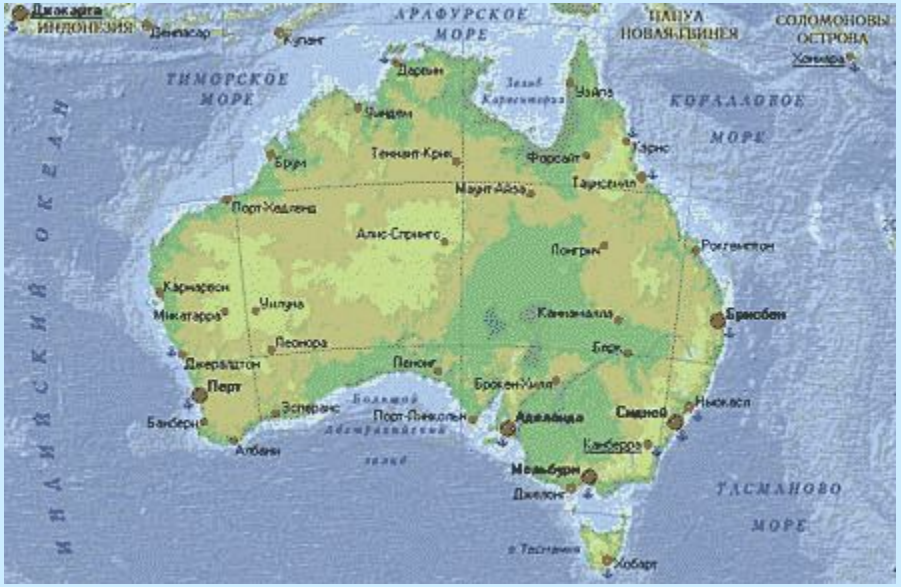

- (от слова матёрый, т.е. крепкий, большой),очень крупный участок суши, со всех сторон окружённый водой.

ОСТРОВ

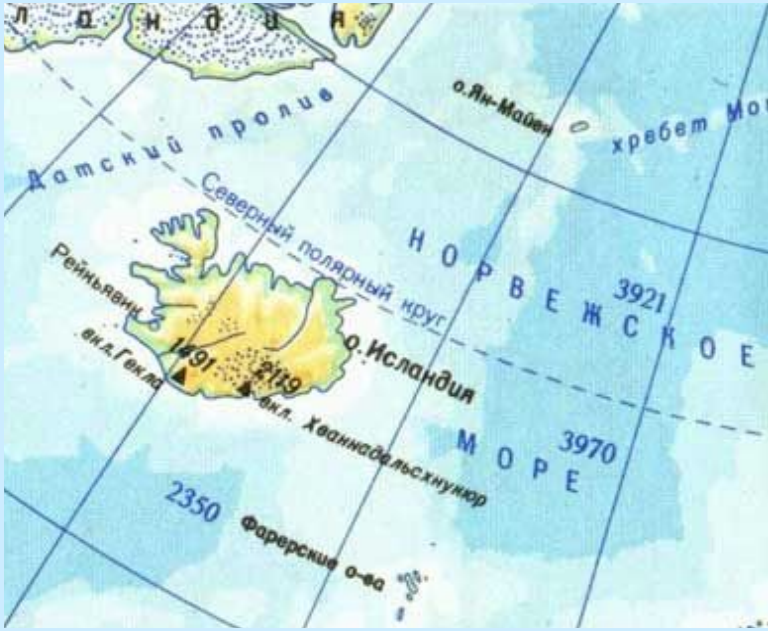

- Небольшой (по сравнению с материком) участок суши, со всех сторон окруженный водой.

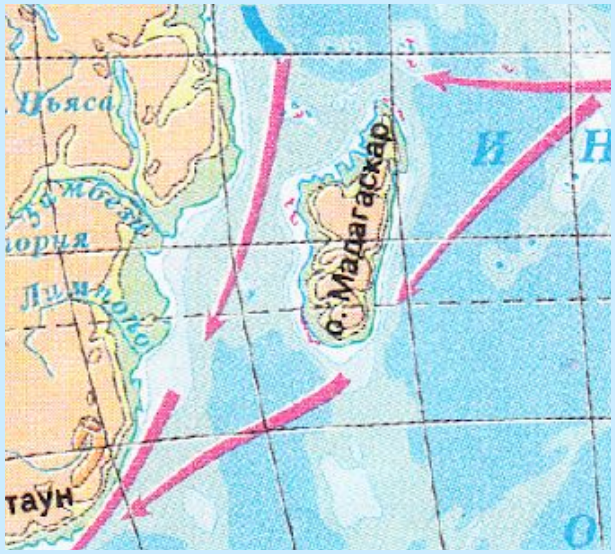

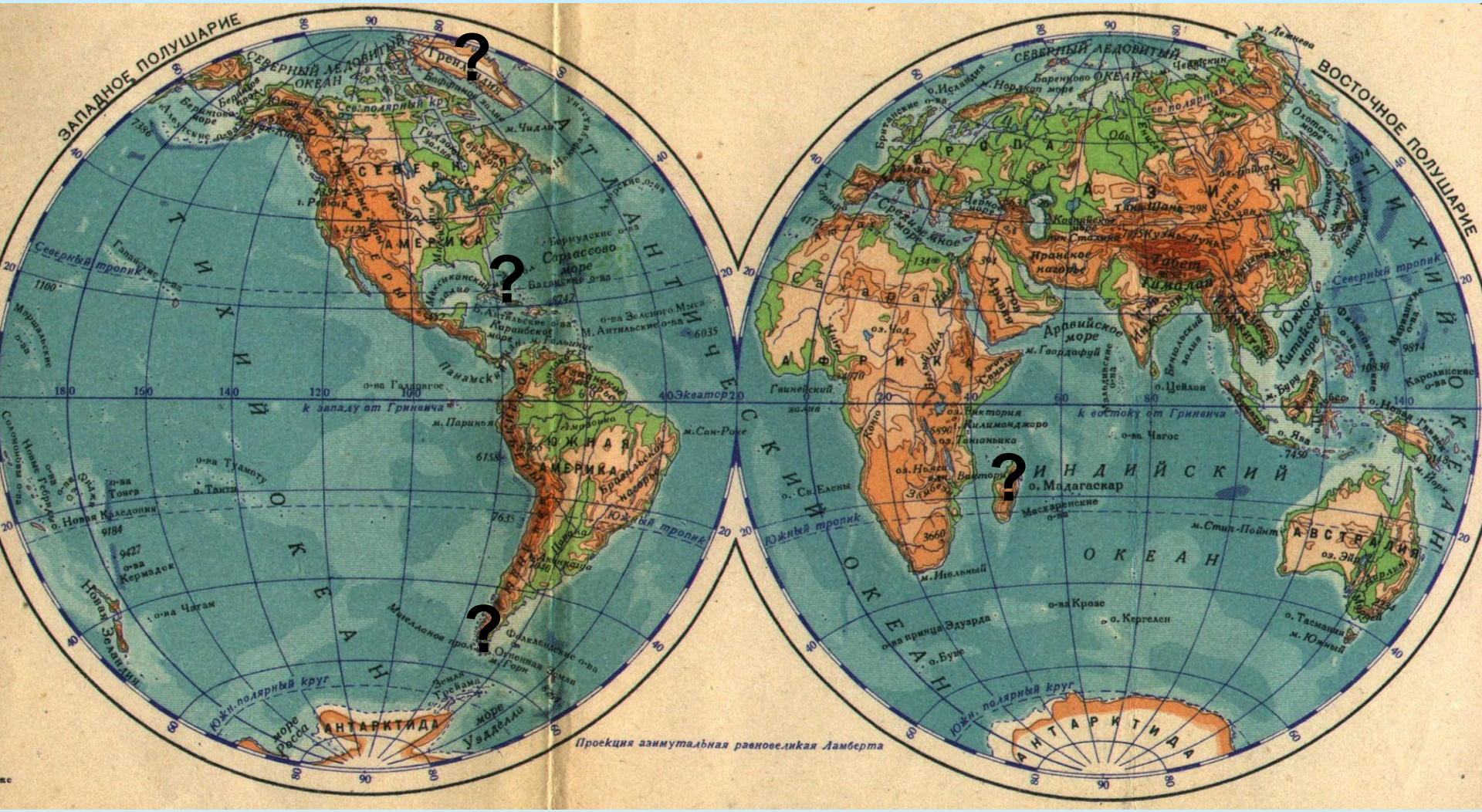

Найди на карте острова:

1. Гренландия.
2. Мадагаскар.
3. Огненная Земля.
4. Куба.

АРХИПЕЛАГ

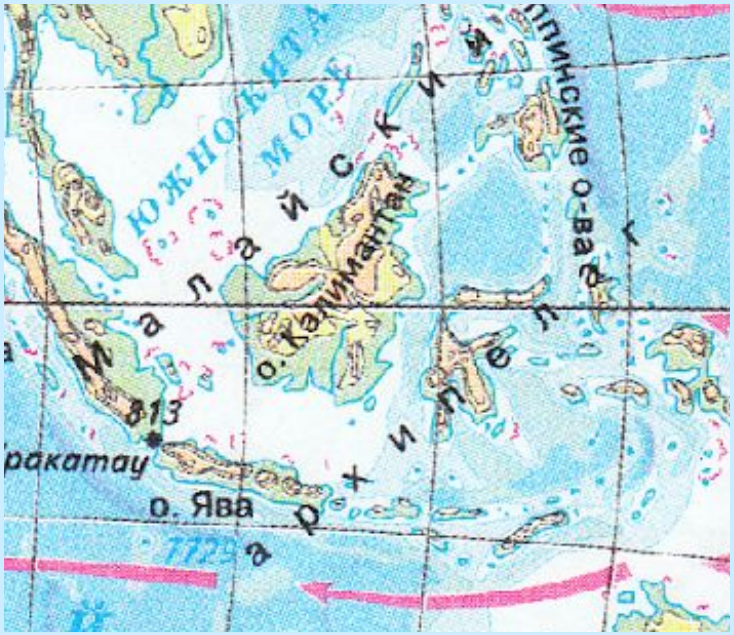

- Группа островов, находящихся близко друг к другу.

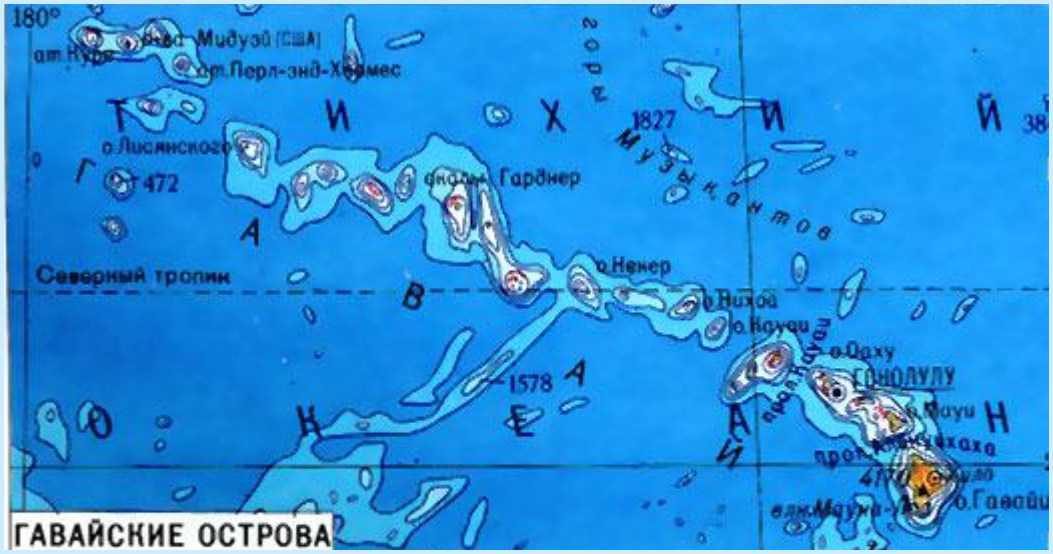

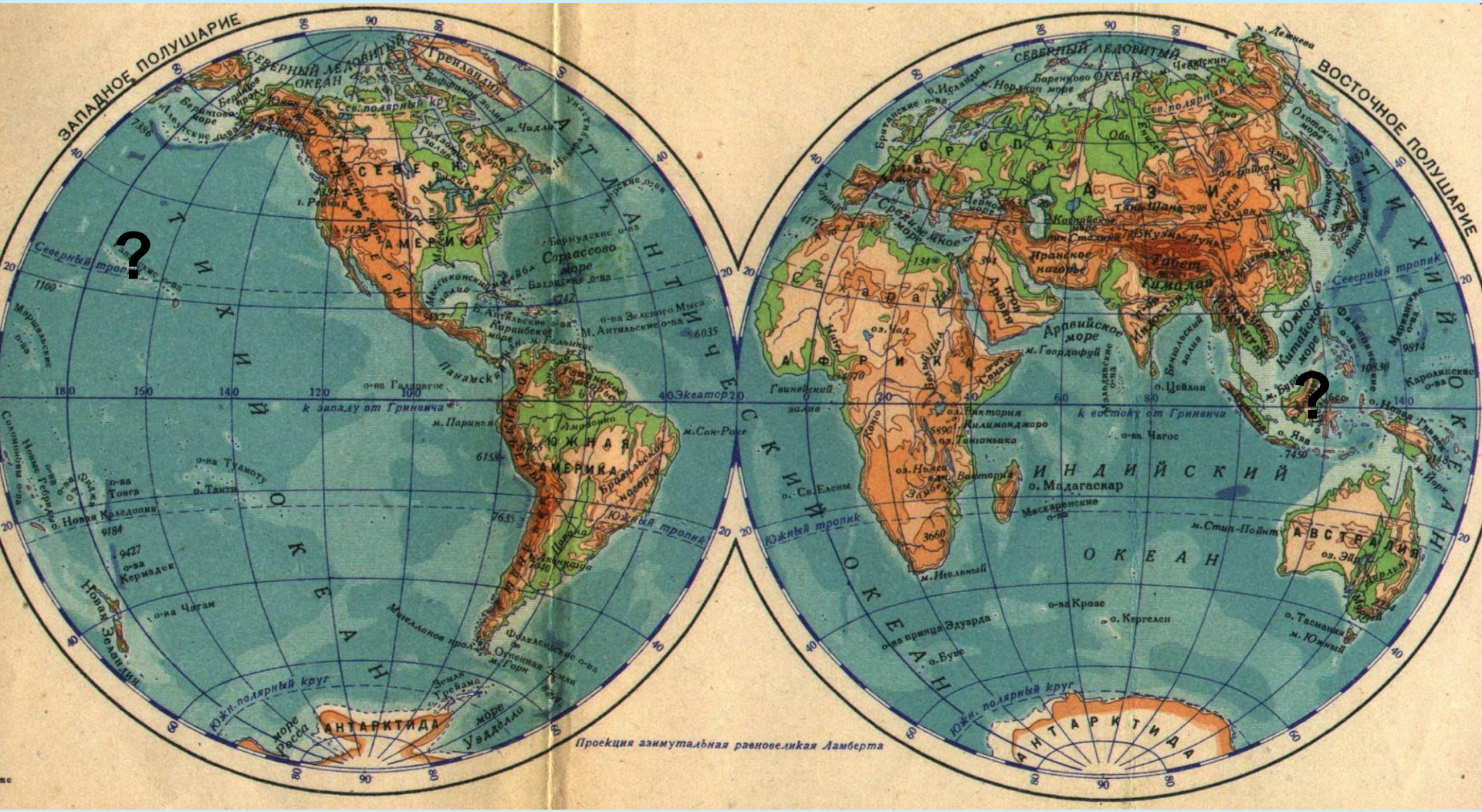

Найди на карте архипелаги: 1.Гавайские острова.
2. Малайские острова.

ПОЛУОСТРОВ

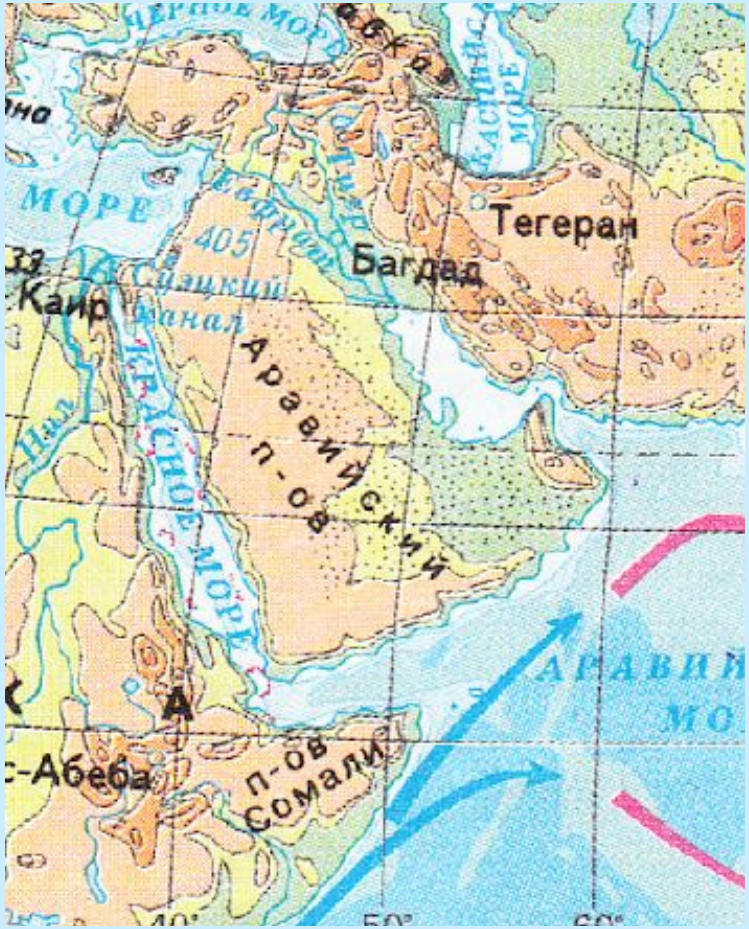

- Часть материка или острова, вдающийся в океан или море.

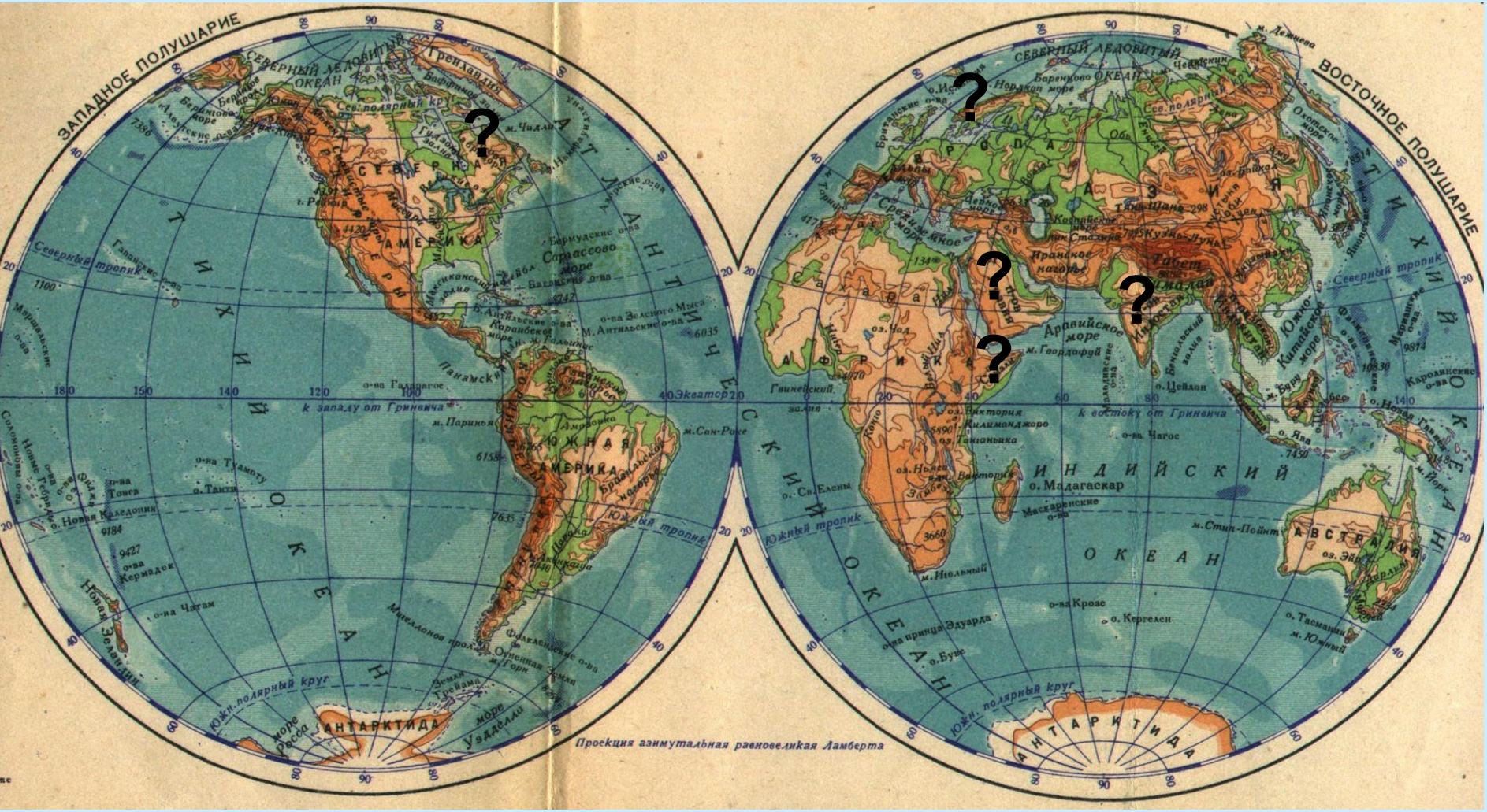

Найди на карте полуострова:

1. Аравийский.
2. Скандинавский.
3. Лабрадор.
4. Индостан.
5. Сомали.

С помощью атласа определите географические объекты:

- Самый большой остров.

- Гренландия

- Пролив, соединяющий Тихий и Северный Ледовитый океаны.

- Берингов

- Самый большой полуостров.

- Аравийский

- Самый широкий пролив.

- Дрейка

- Какой залив самый большой по площади.

- Бенгальский

- Какой океан по своему «характеру» не соответствует своему имени.

-Тихий

ОБОЗНАЧЬТЕ на контурной карте

- **моря**: Чёрное, Баренцево, Красное, Японское Средиземное, Охотское, Балтийское, Карибское;
- **заливы**: Бенгальский, Мексиканский, Бискайский, Гвинейский;
- **проливы**: Берингов, Гибралтарский, Магелланов, Дрейка;
- **острова**: Гренландия, Мадагаскар, Куба, Огненная Земля, Гавайские;
- **полуострова**: Аравийский, Скандинавский, Лабрадор, Индостан, Сомали.

Домашнее задание

§ 24 вопросы 2,4.

Рабочая тетрадь стр. задание