Природные ресурсы Западно-Сибирской равнины

Какими природными ресурсами богата Западная Сибирь?

* Используя различные карты атласа, учебник. Обоснуйте свой ответ?
* Составьте схему «Природные ресурсы Западной Сибири»

Природные ресурсы Западной Сибири

Природные ресурсы Западной Сибири

- Полезные ископаемые: нефть, газ, торф, соль и т.д
- Водные ресурсы
- Почвенные ресурсы
- Лесные ресурсы
- Биологические ресурсы: пушной зверь, олени, дичь, рыба

Полезные ископаемые Западно-Сибирской равнины.

* Используя физическую карту Западной Сибири перечислите полезные ископаемые, которые распространены в пределах данной территории.
* Почему преобладают полезные ископаемые осадочного происхождения?

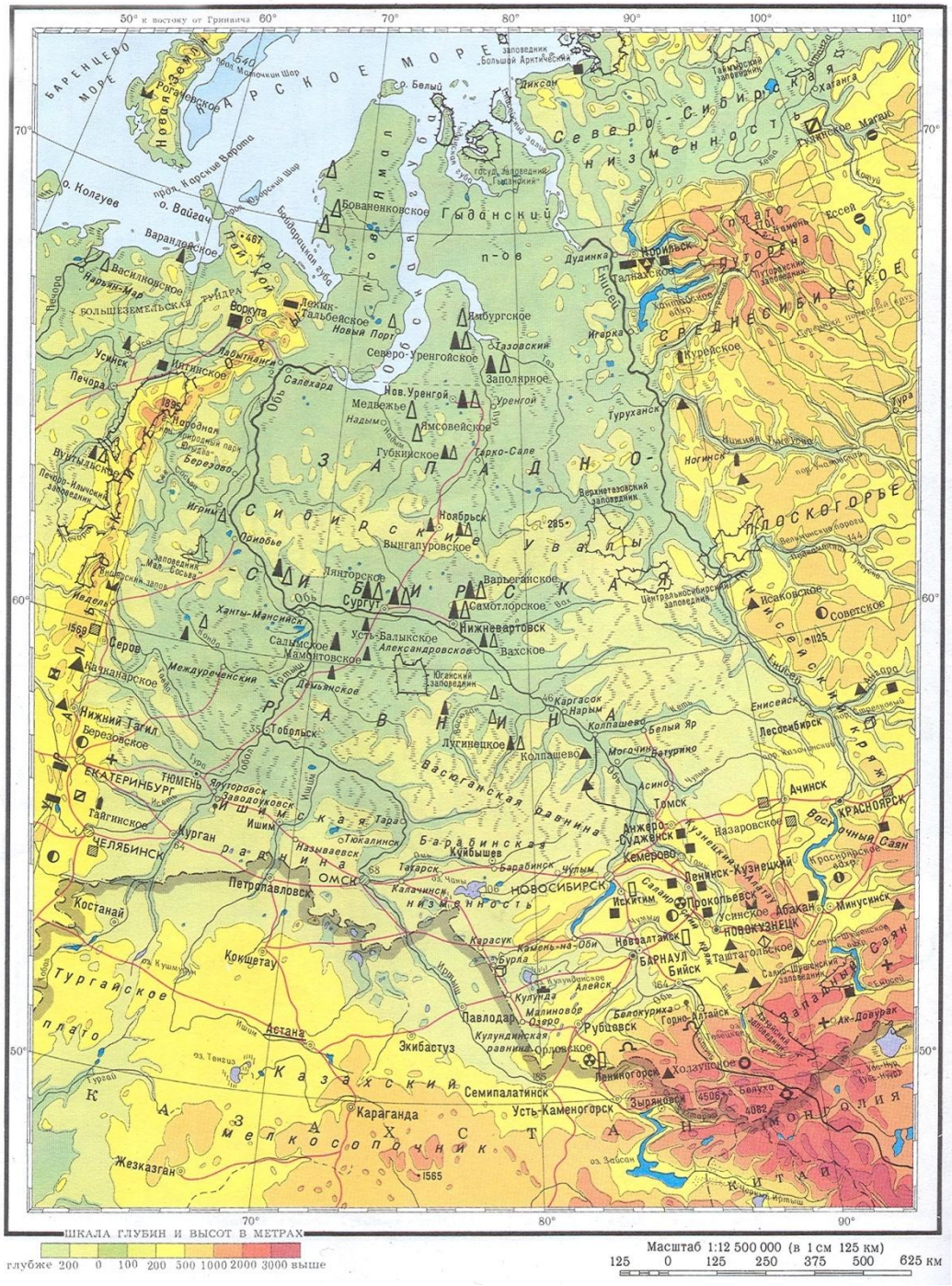

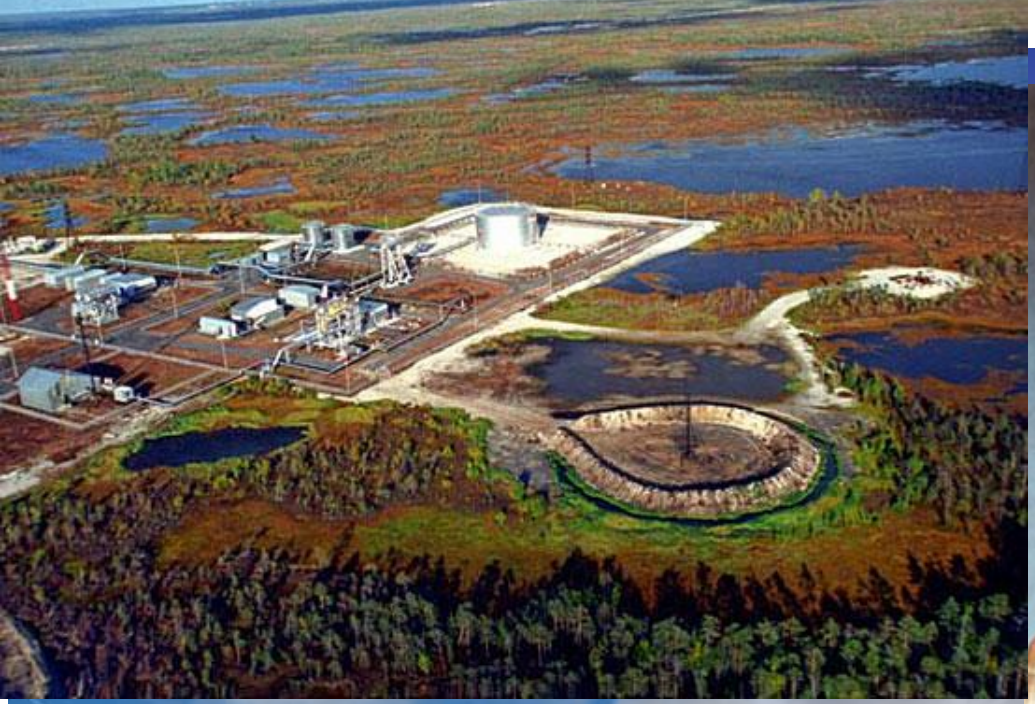

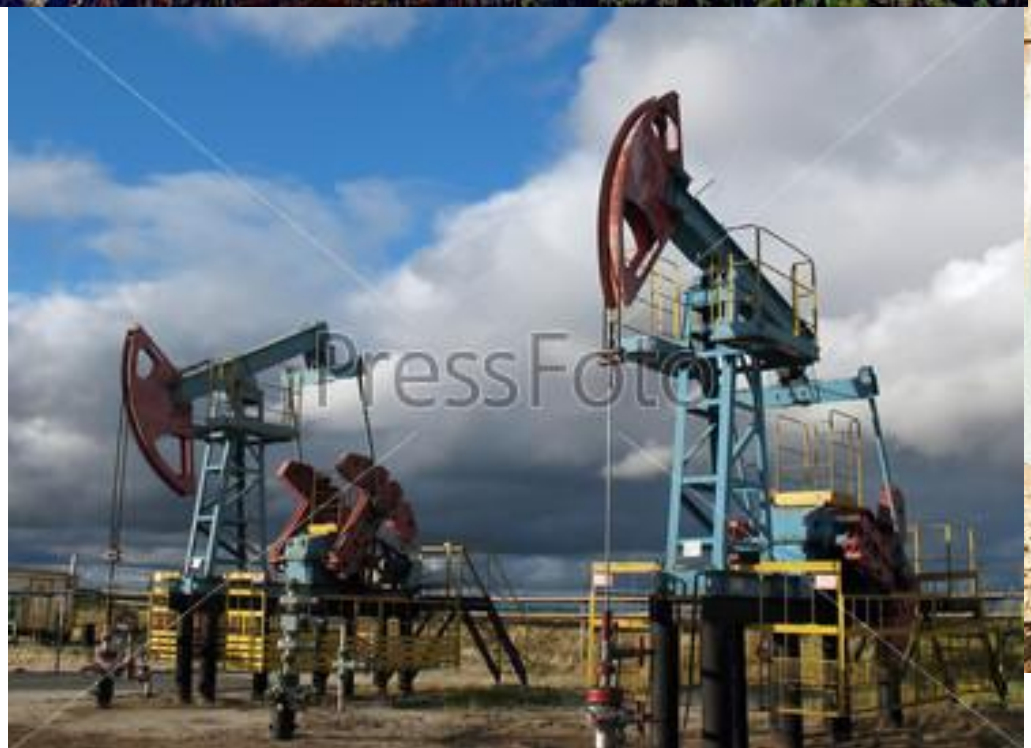
PressFoto

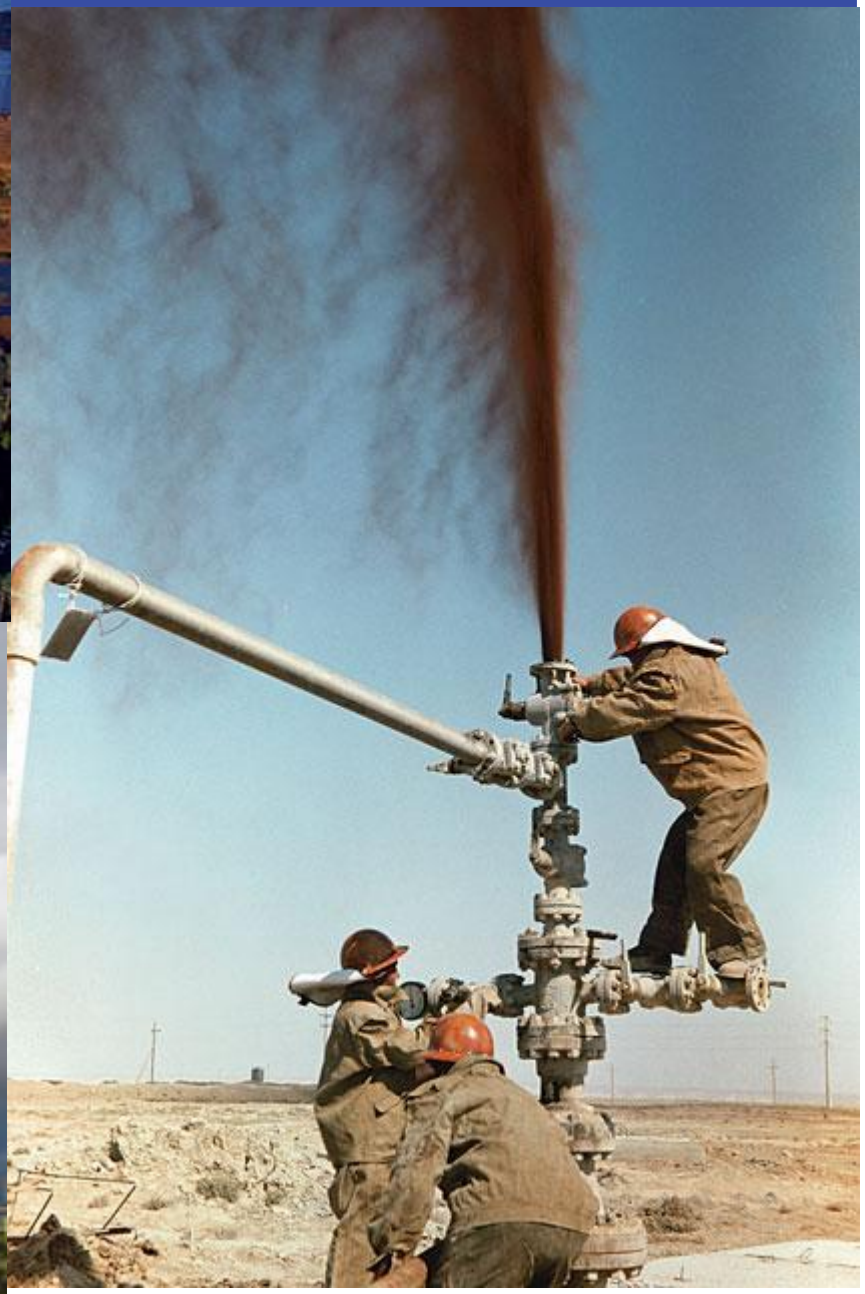

На территории Западной Сибири сосредоточено

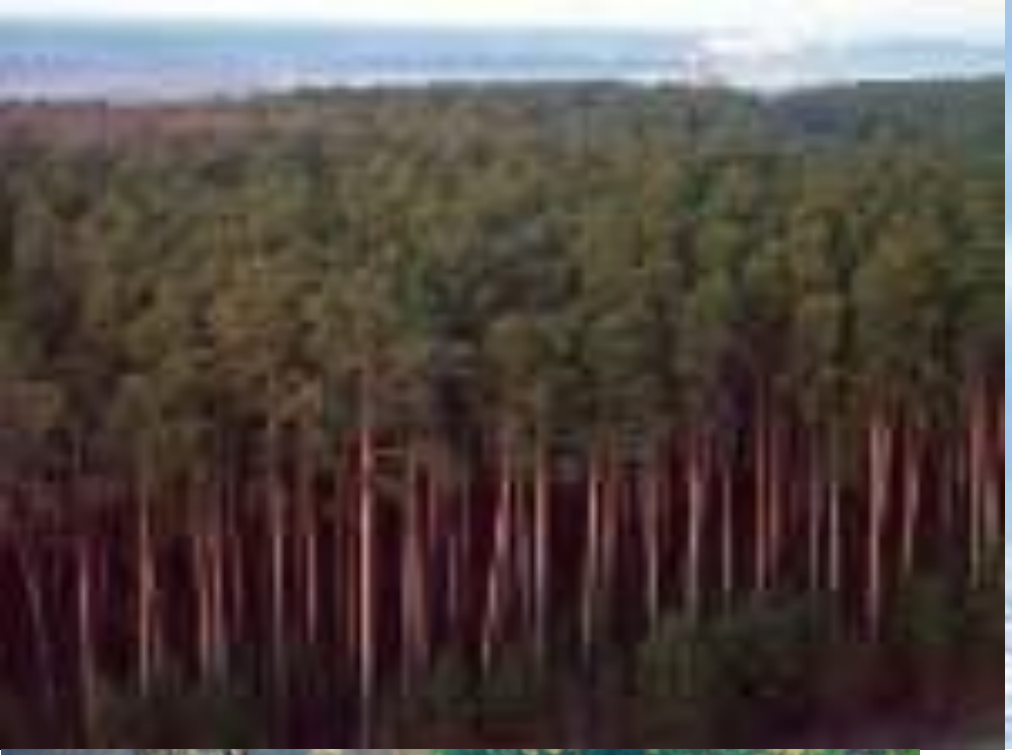

* 75% российской нефти

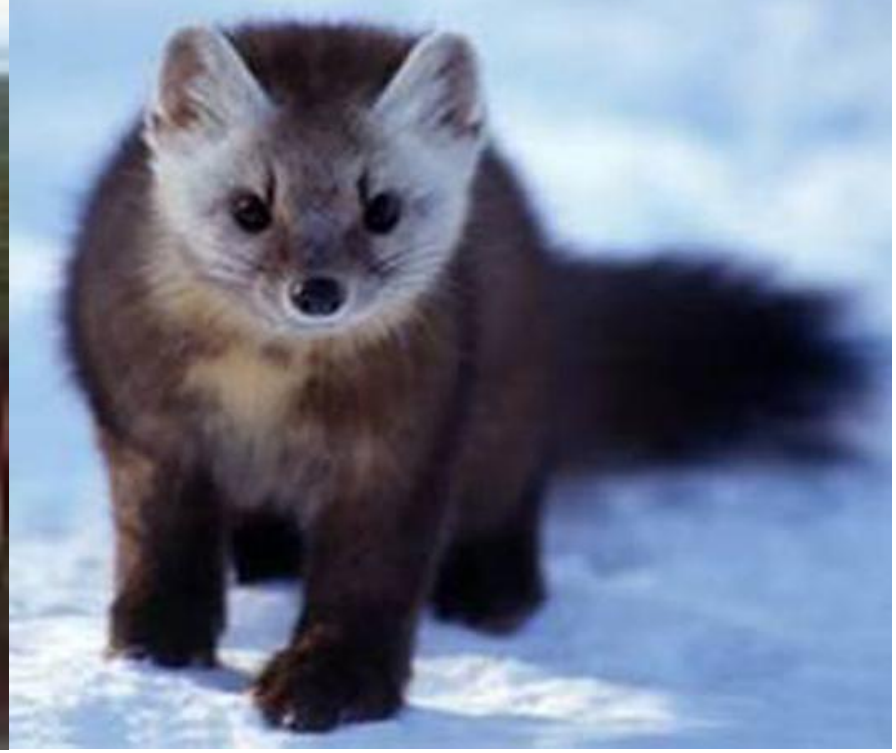

* 90% газа России

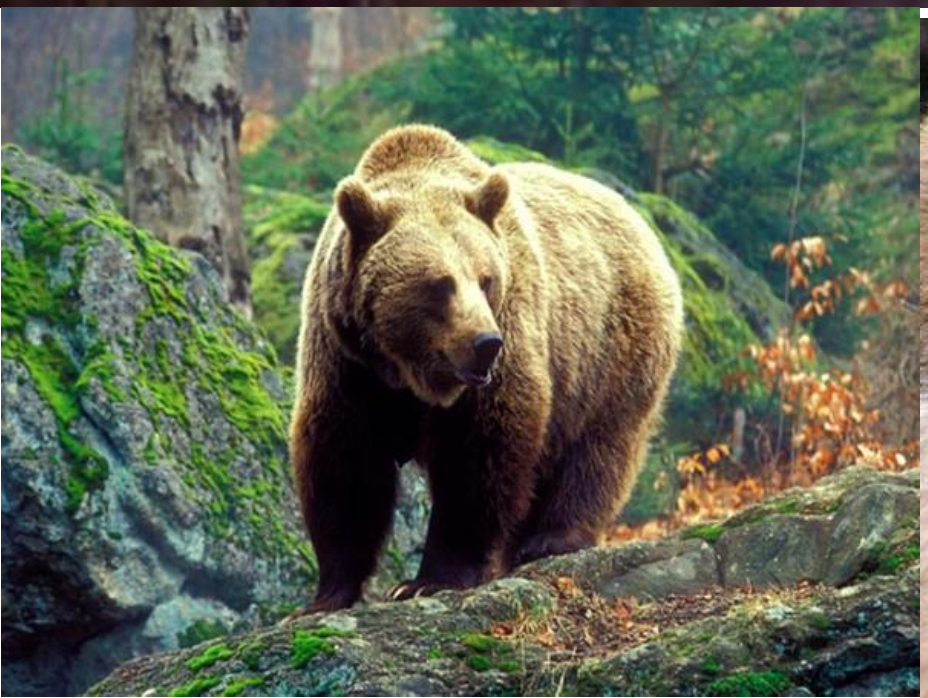

* 90% российского торфа

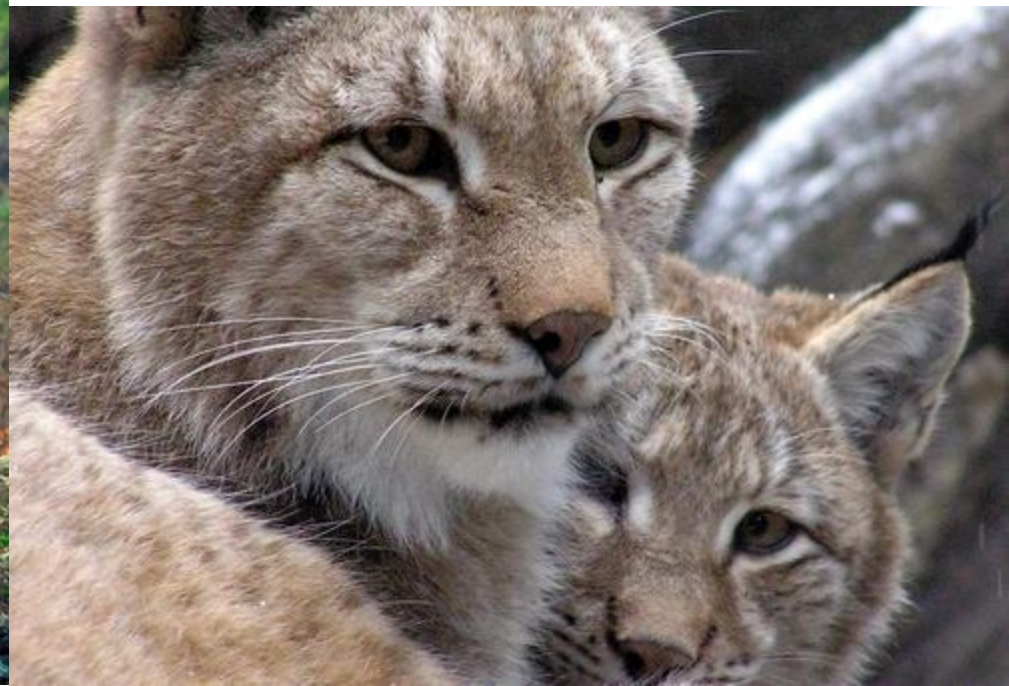

* 25% - коксующегося угля

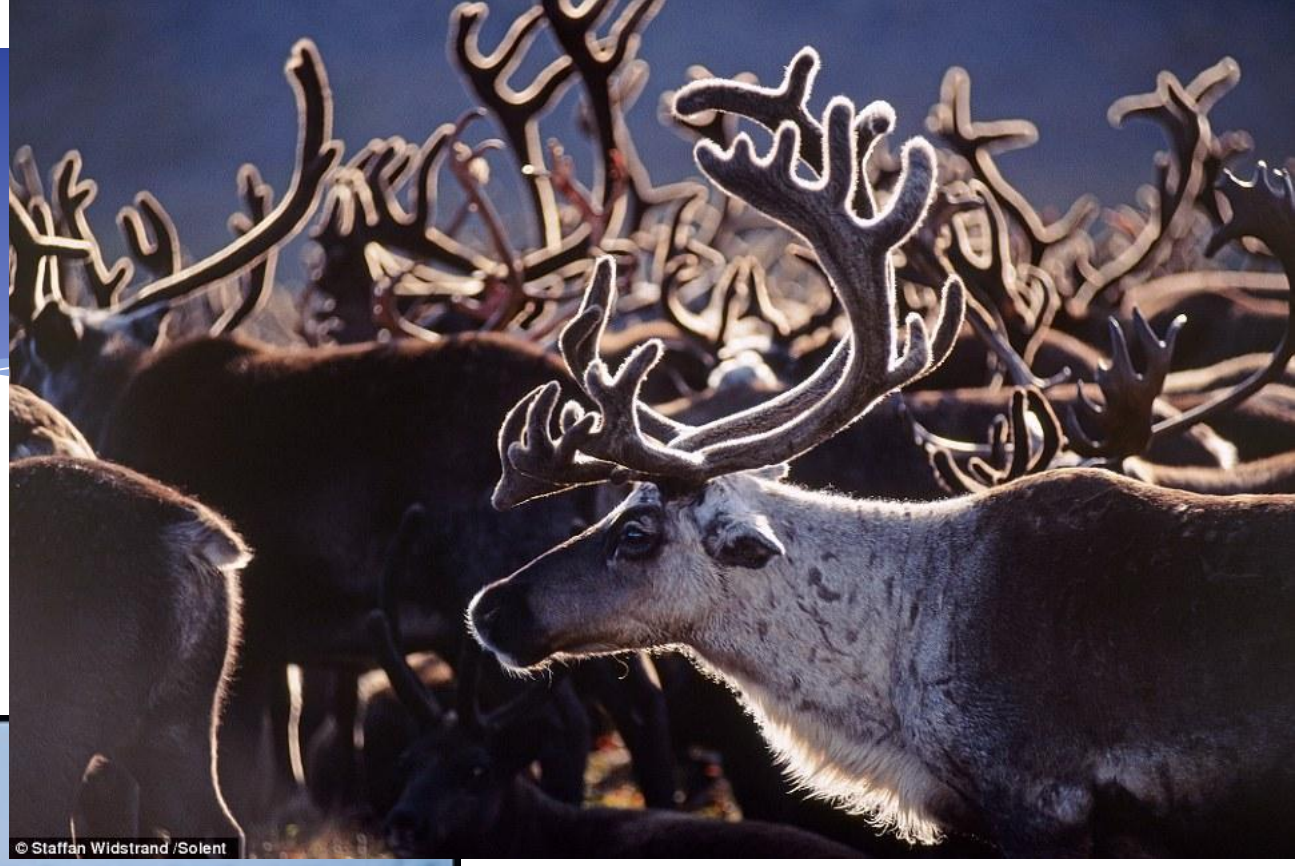

* 68% - марганцевых руд России

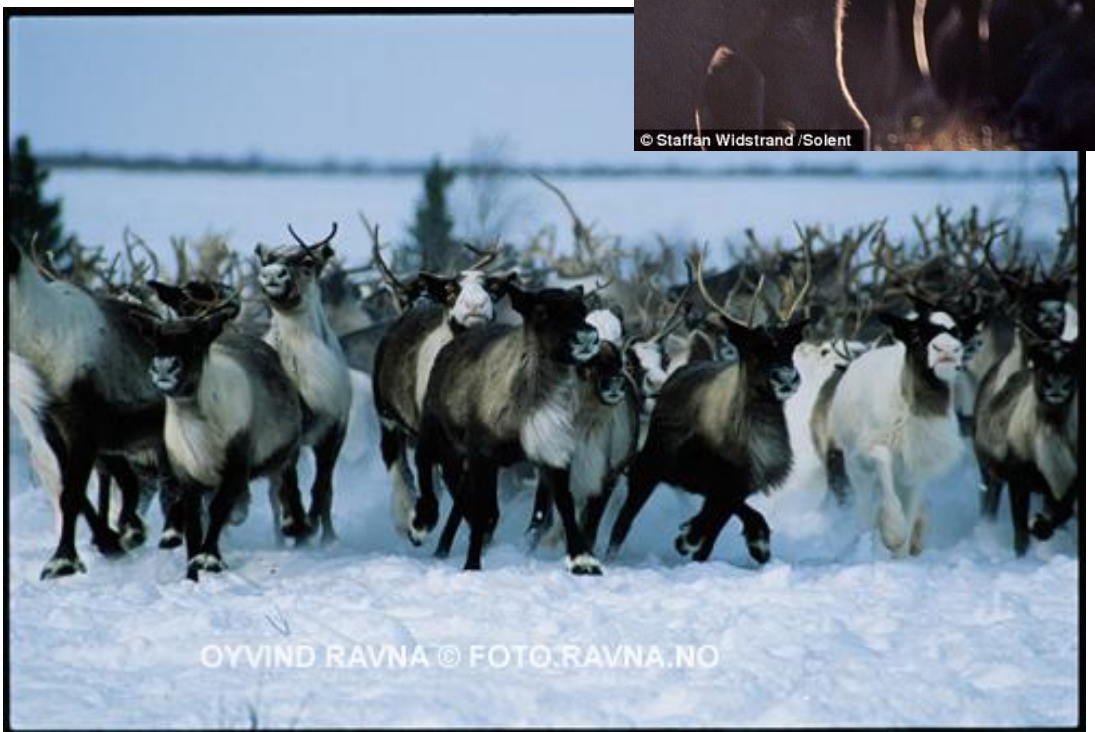

* 3 место по запасам древесины

Тундра Западной Сибири основной район разведения северного оленя.

Водные ресурсы

* Перечислите крупнейшие реки Западно-Сибирской равнины.
* Используя текст параграфа 36, найдите сведения о подземных водах равнины.
* Сделайте вывод об обеспеченности водными ресурсами Западной Сибирской равнины.

Какие проблемы возникают при освоении природных богатств Западной Сибири

* Параграф 36, пункт 2

Перечислите причины заболоченности Западно-Сибирской равнины

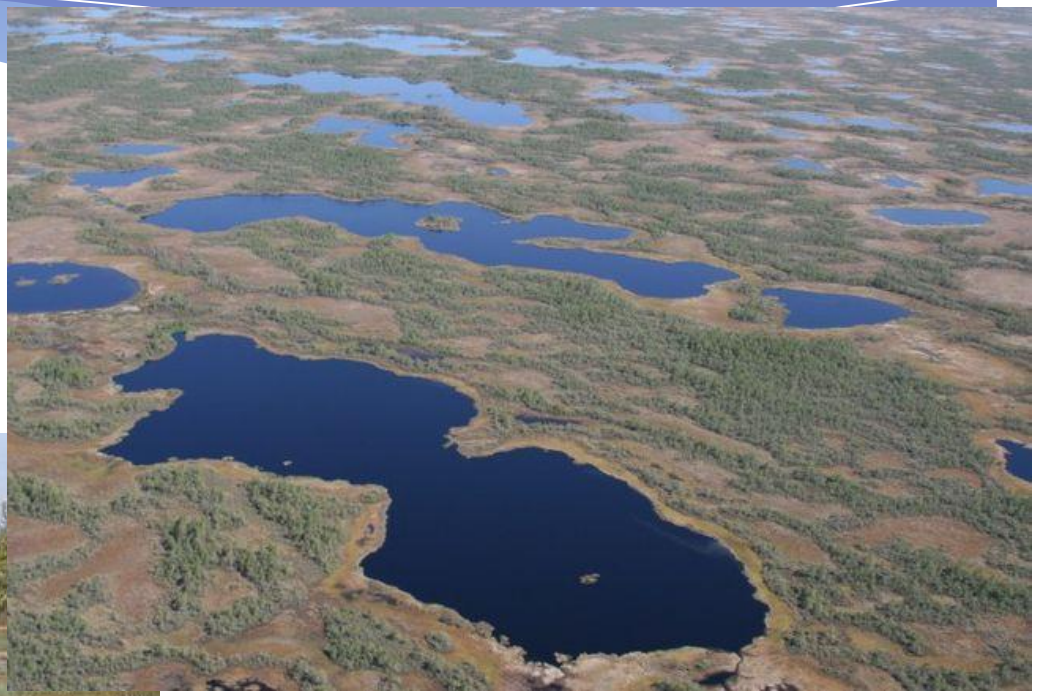

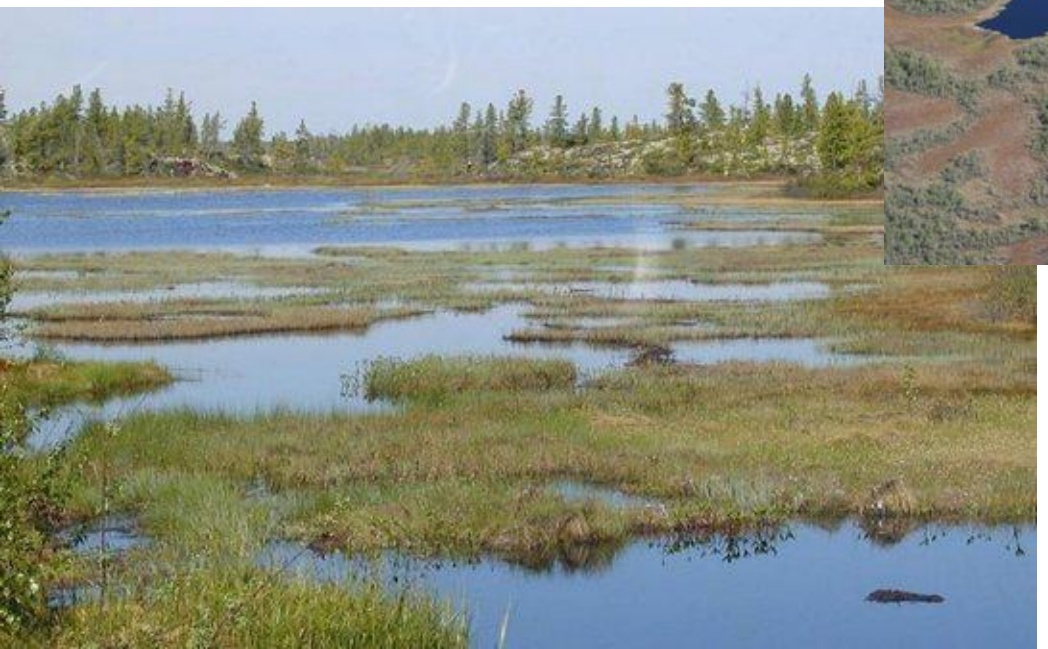

Домашнее задание.

* **Параграф 36**
* **В контурной карте обозначить крупнейшие месторождения полезных ископаемых территории.**