Молодёжнинская СОШ Приаргунского района
Читинской области

Урок географии в 7 классе по теме:
«Африка.
Географическое положение. История исследования».

Выполнила: Макарова Екатерина Анатольевна
Учитель высшей квалификационной категории

***

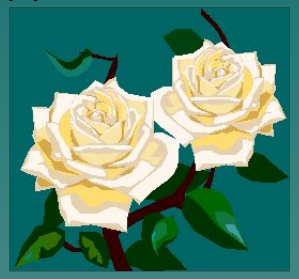

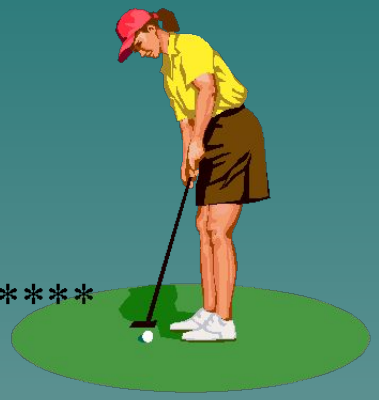

****

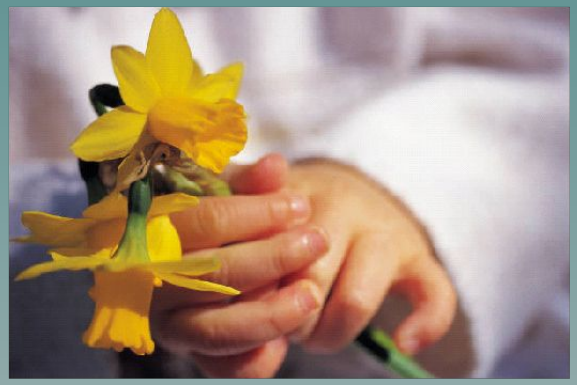

у/и

Самое, самое, самое

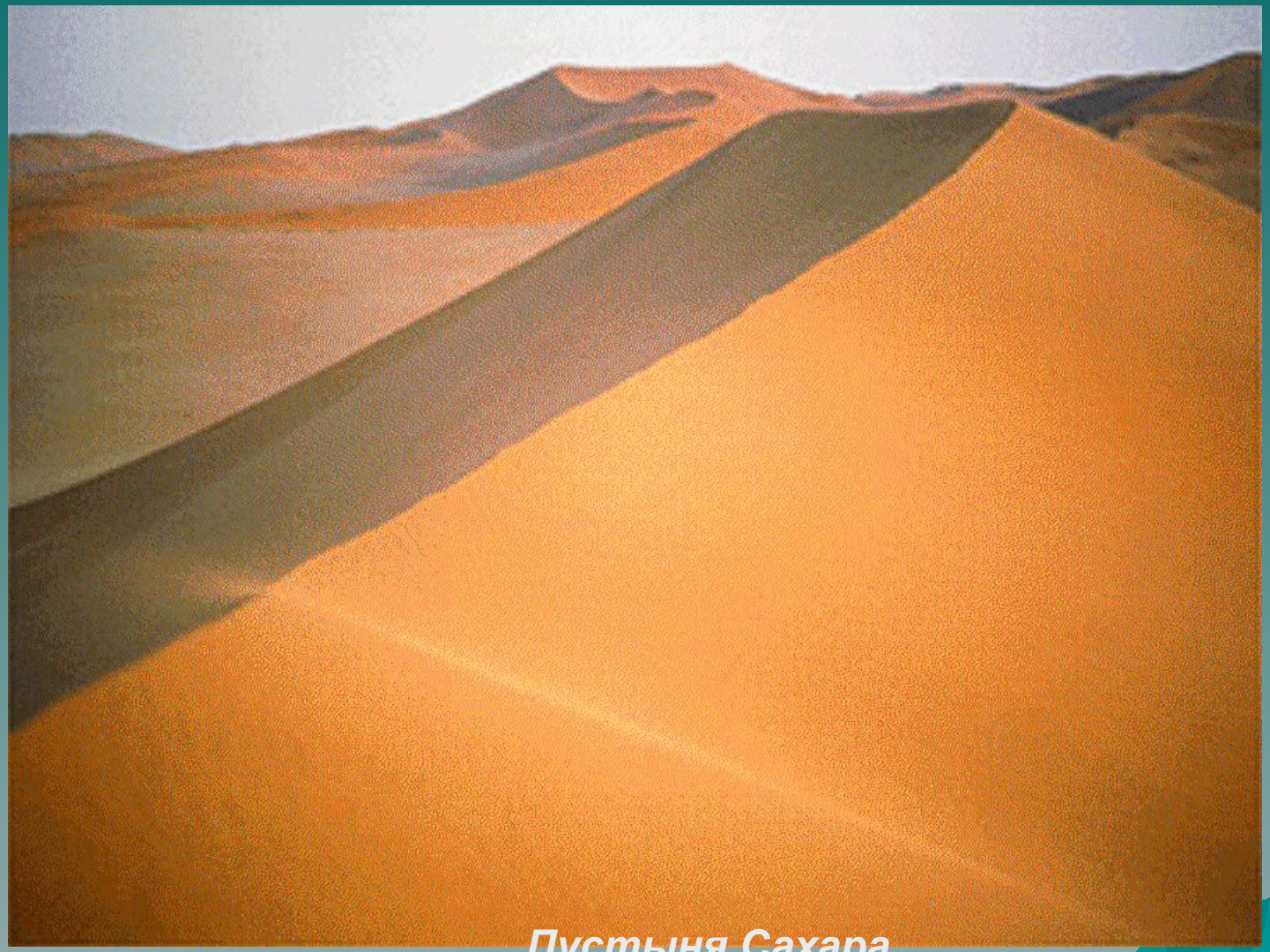

Пустыня Сахара

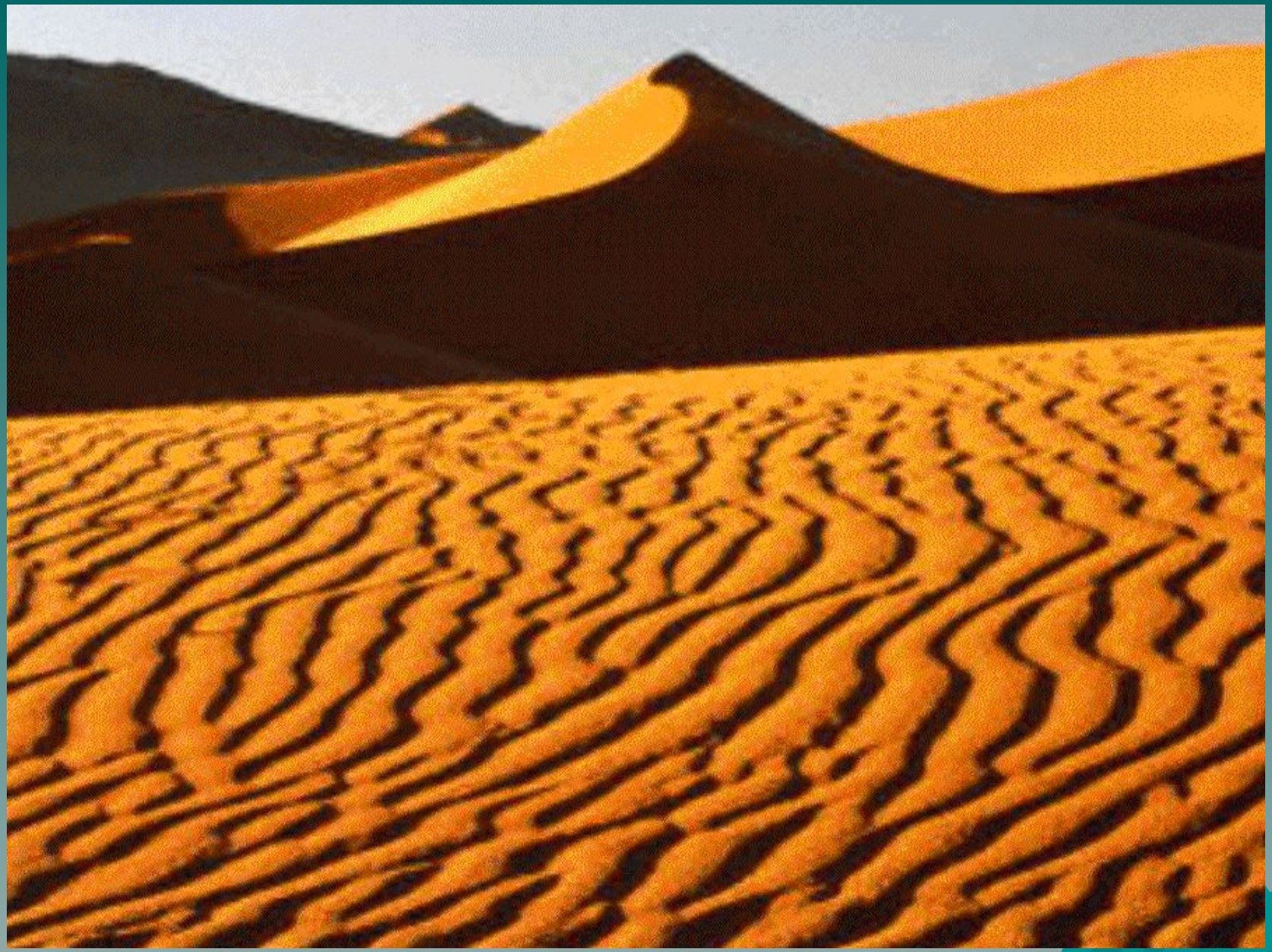

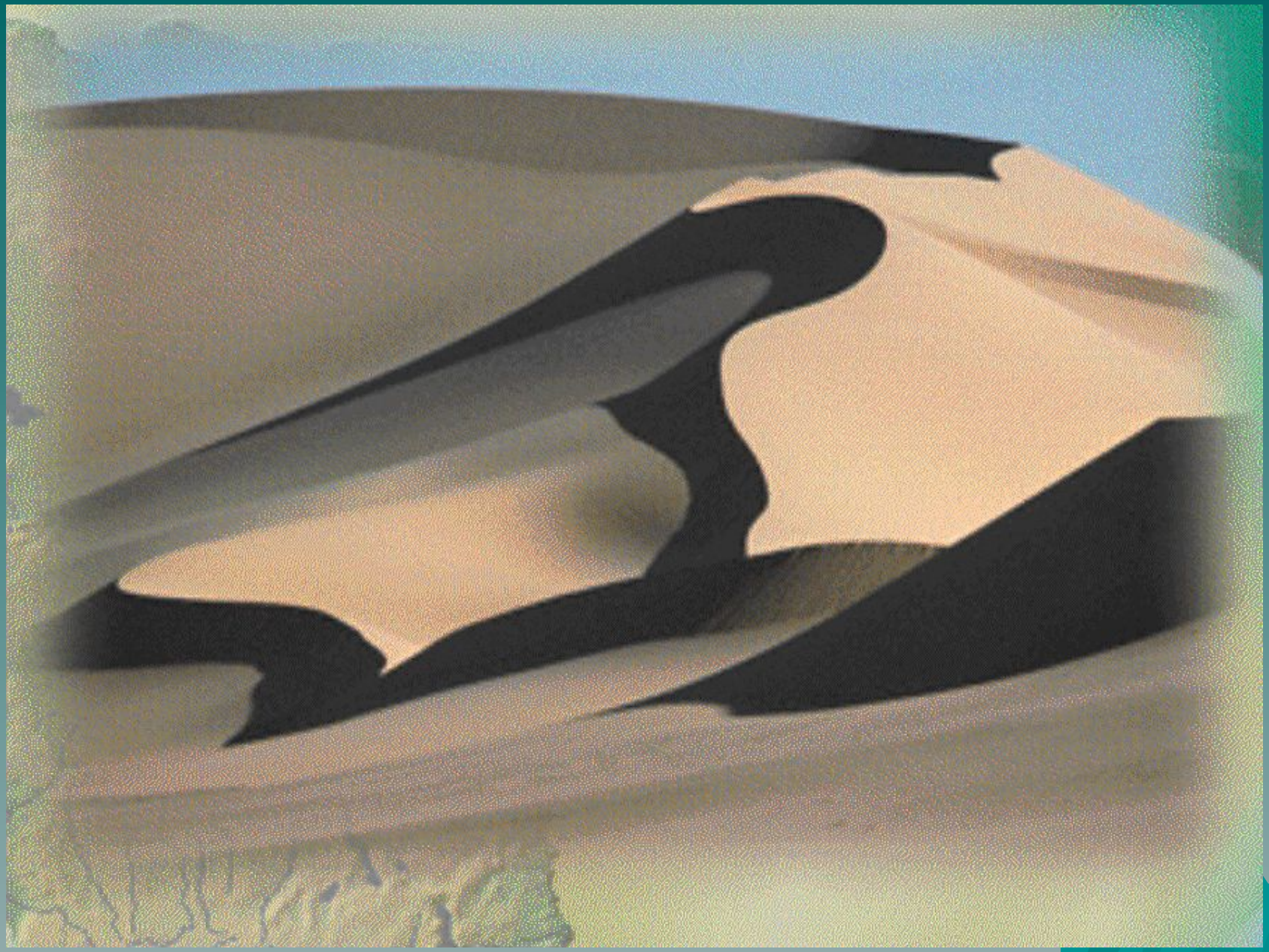

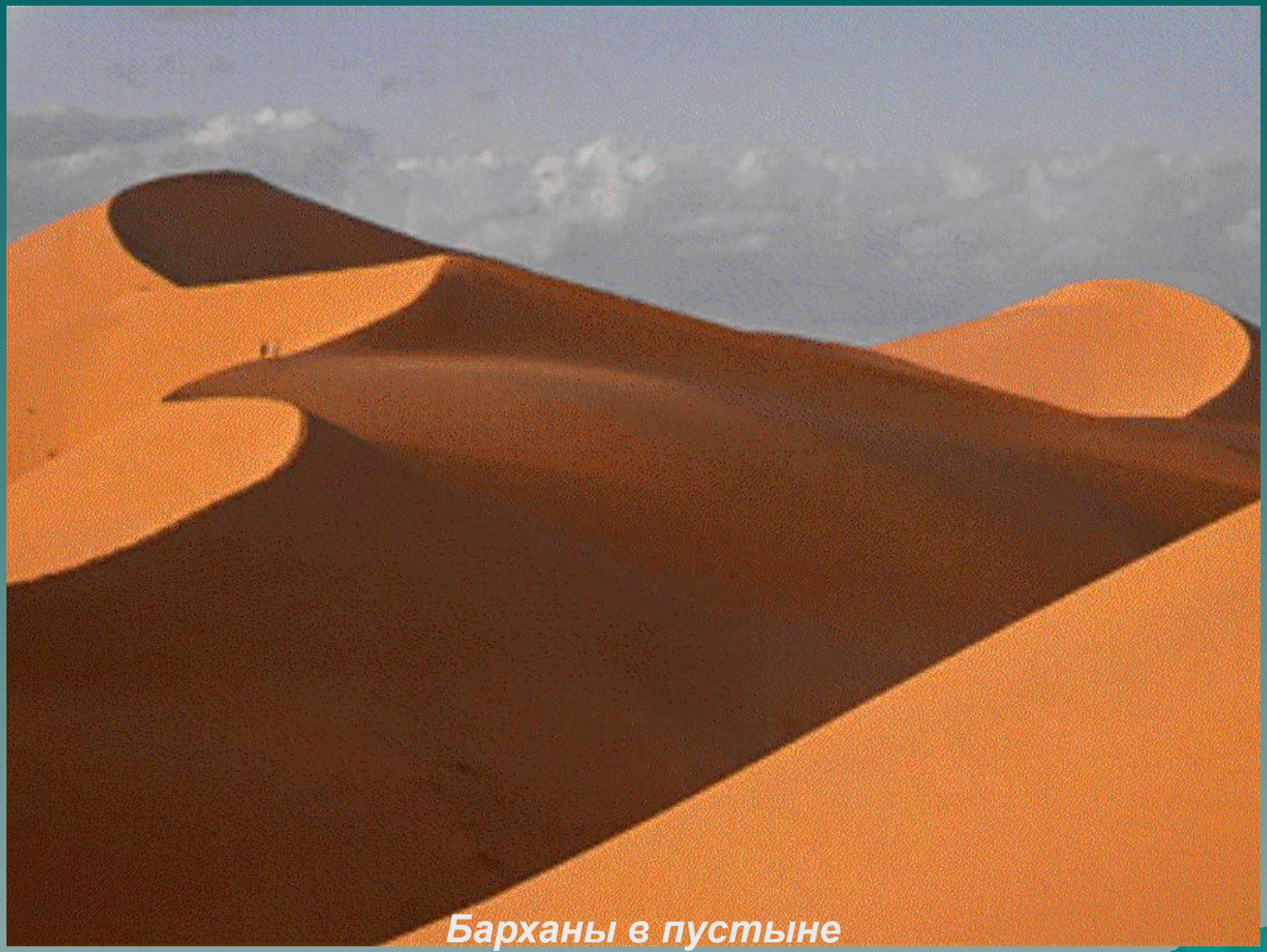

Барханы в пустыне

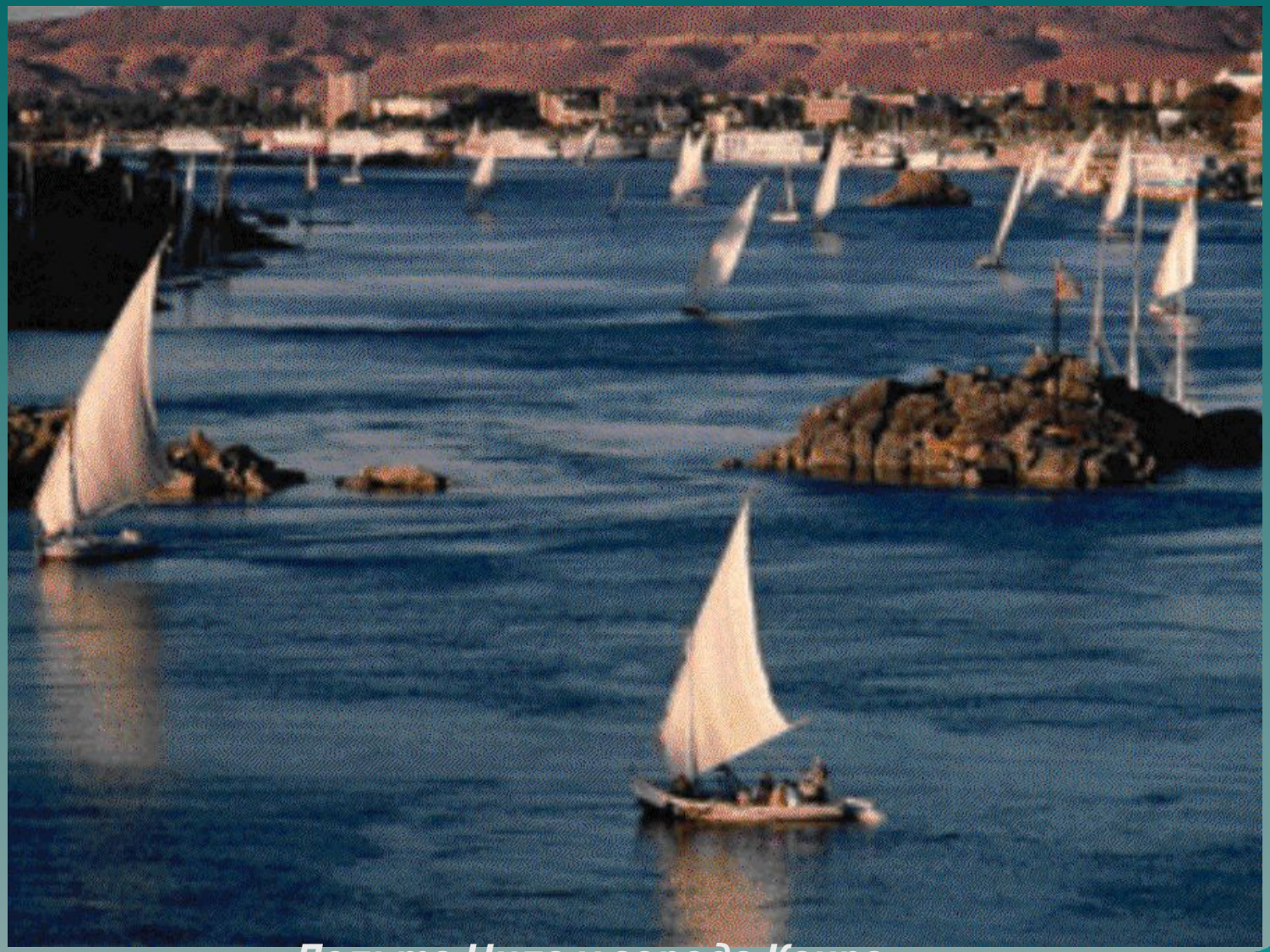

Дельта Нила у города Каира

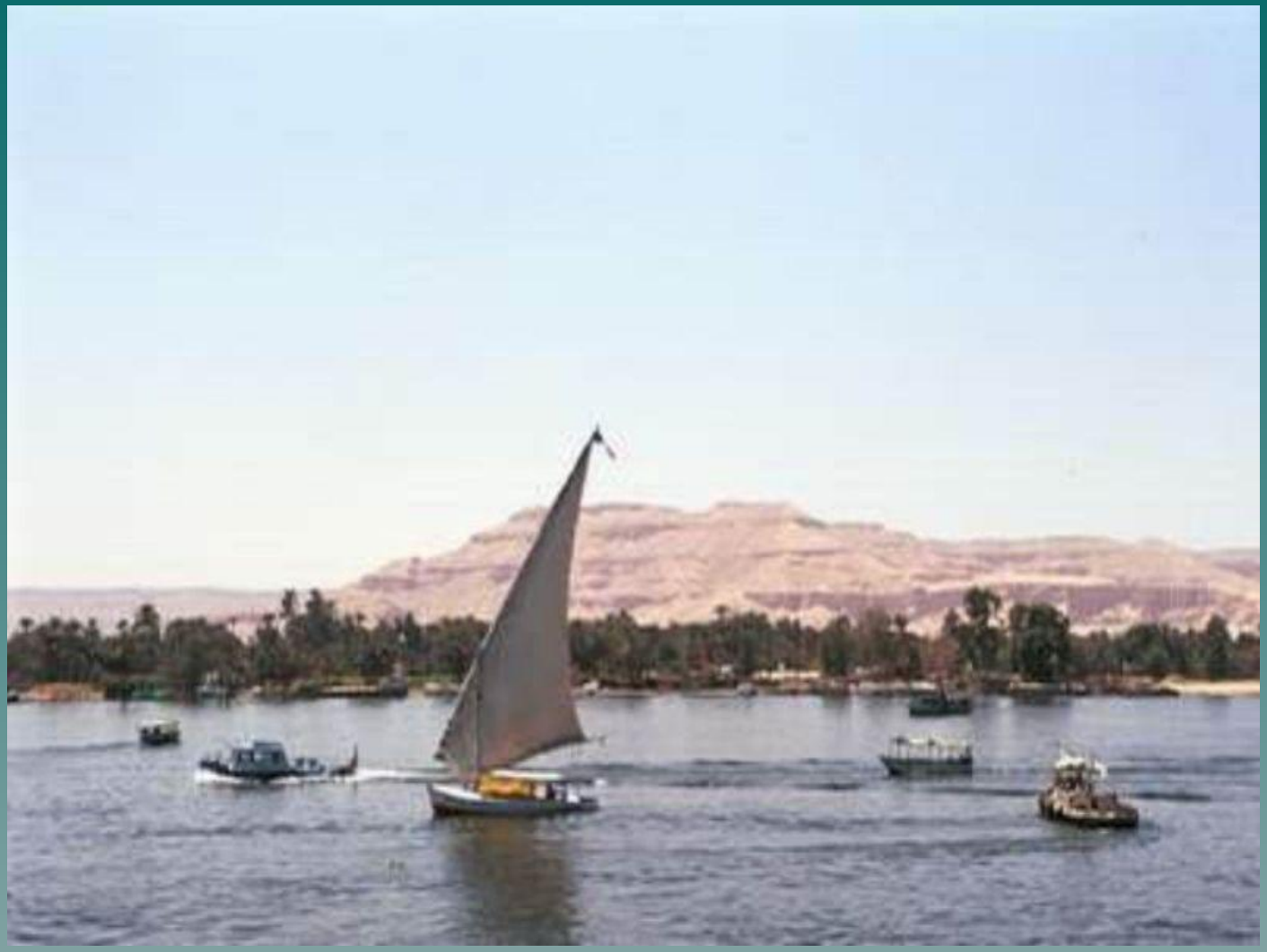

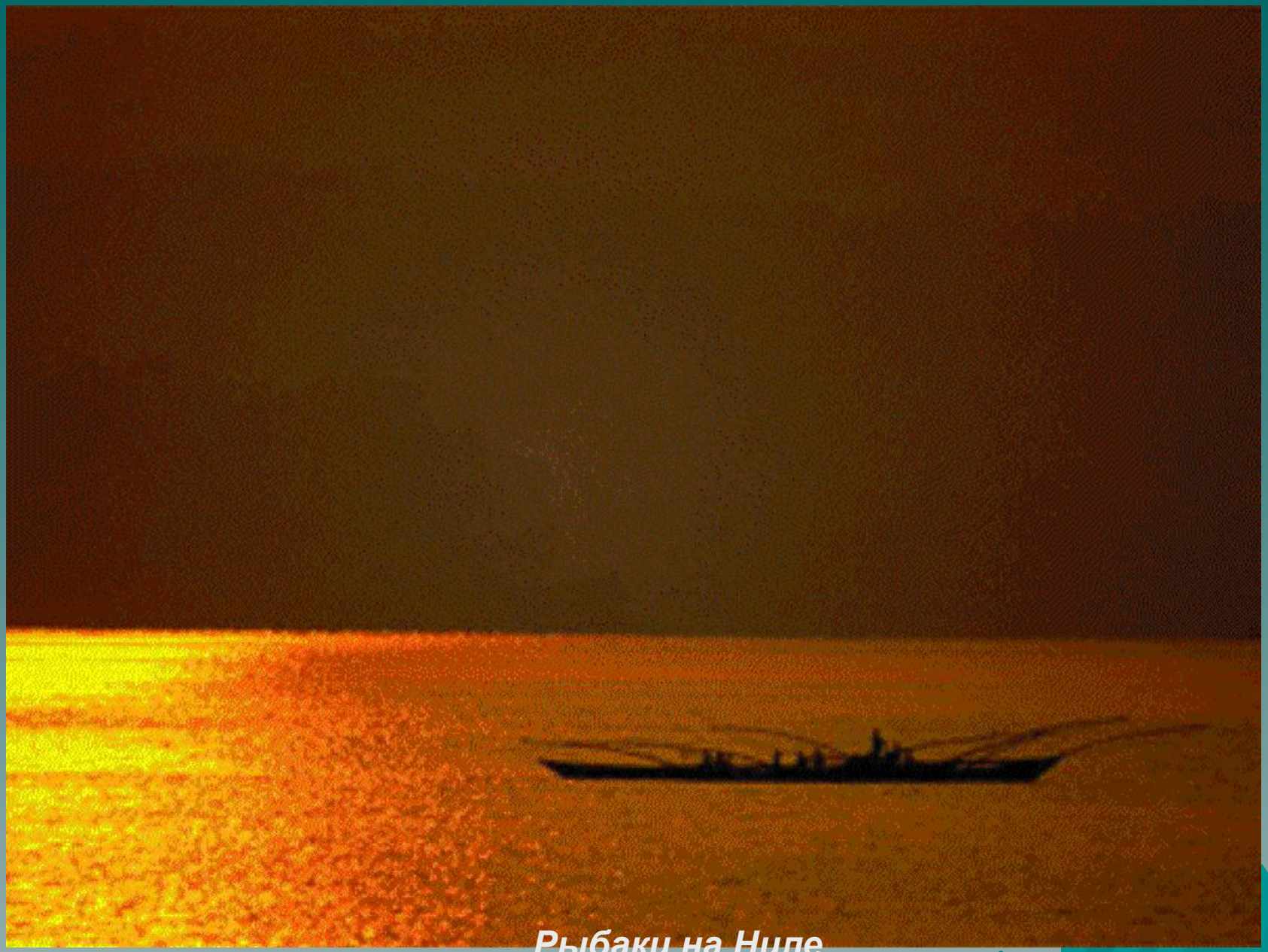

Рыбаки на Ниле

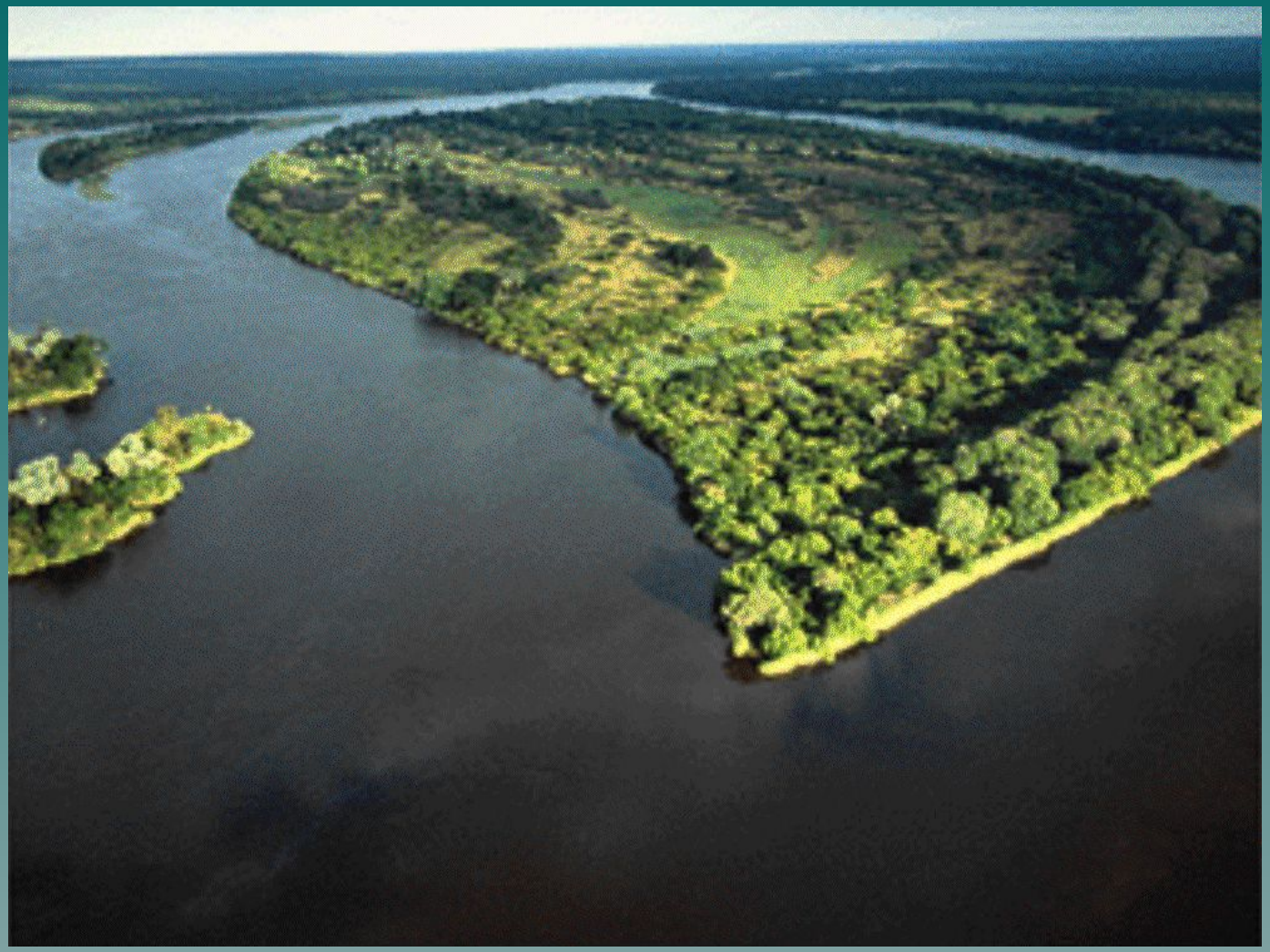

Дельта реки Нил

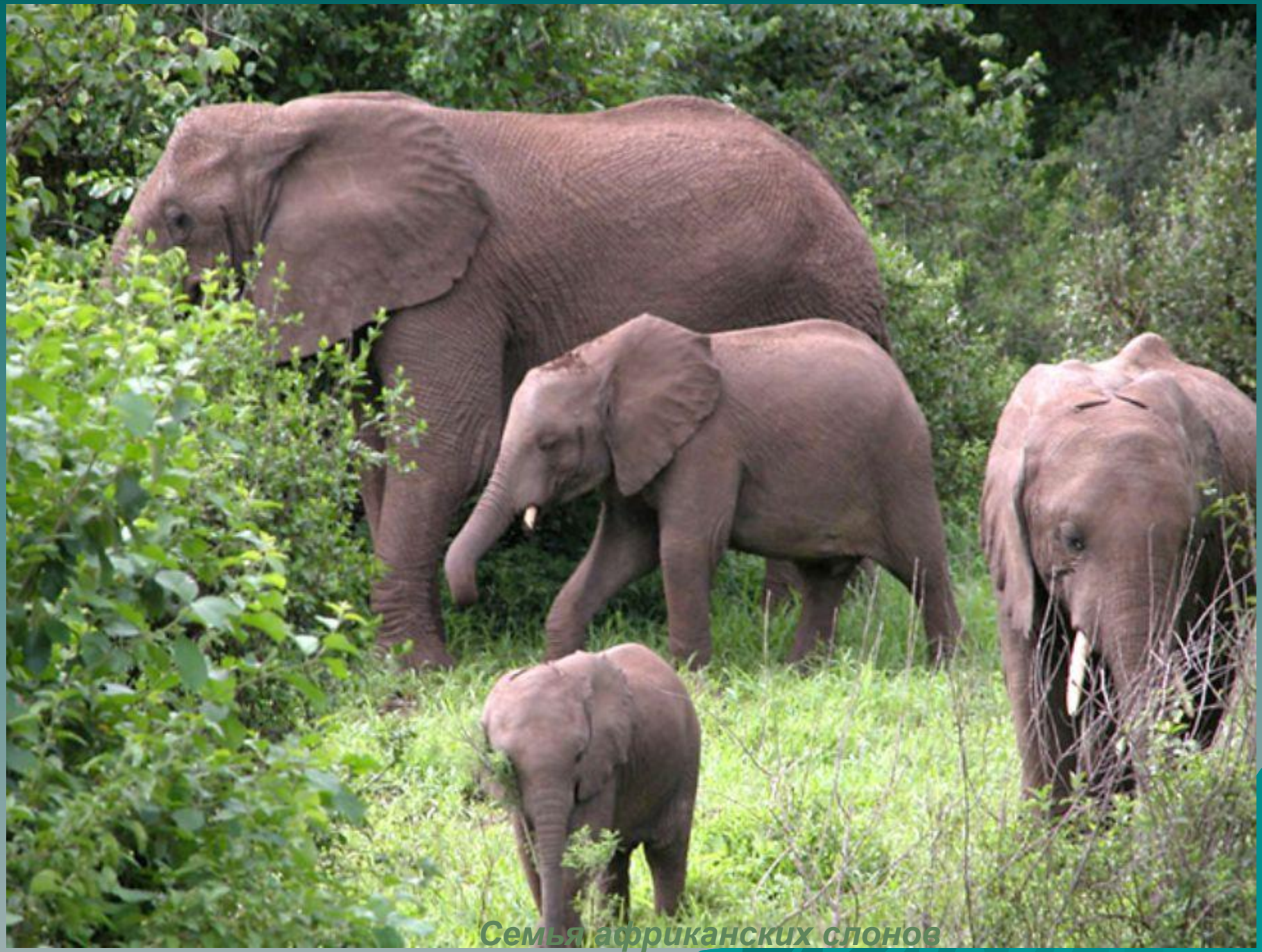

Семья африканских слонов

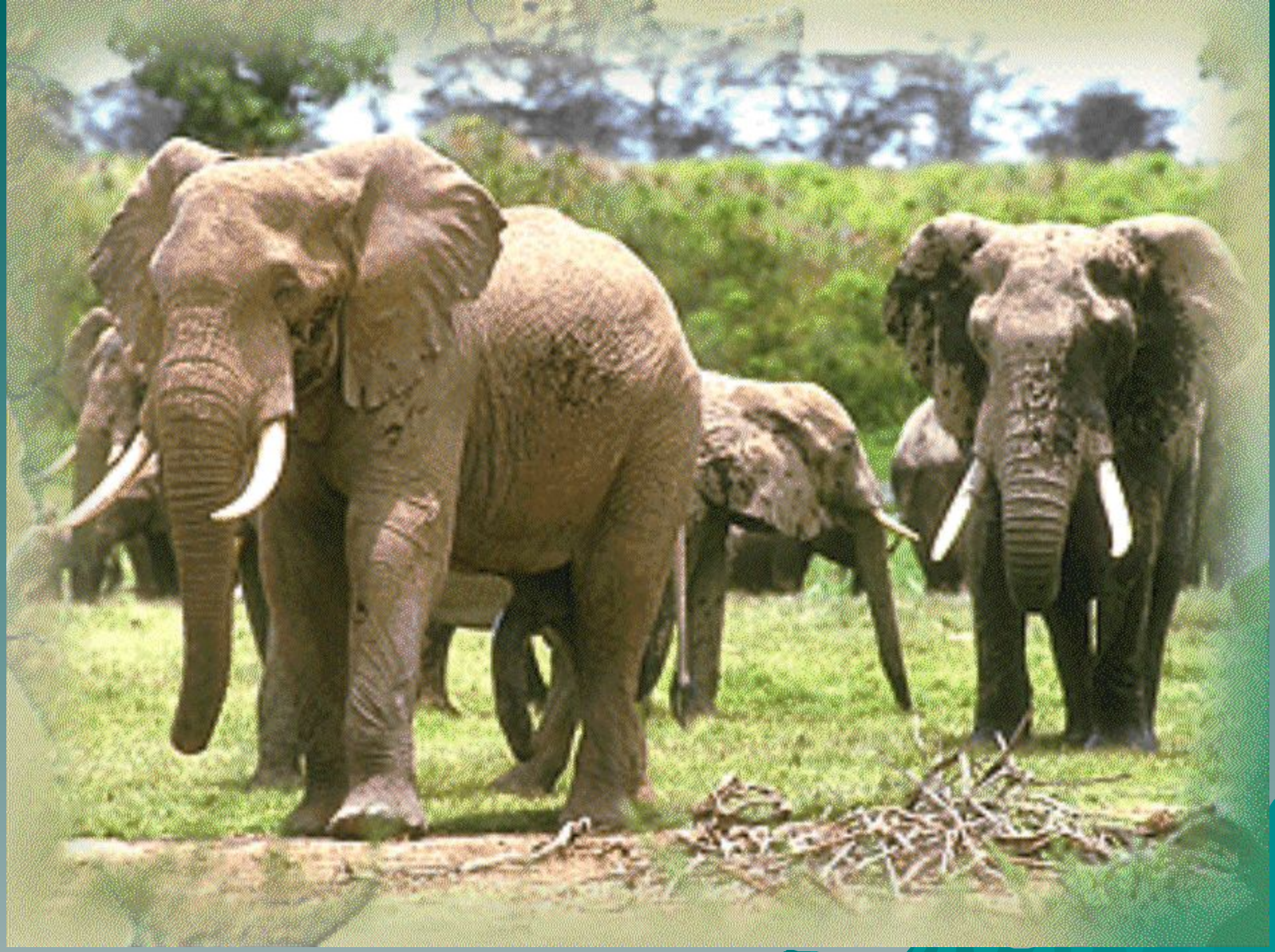

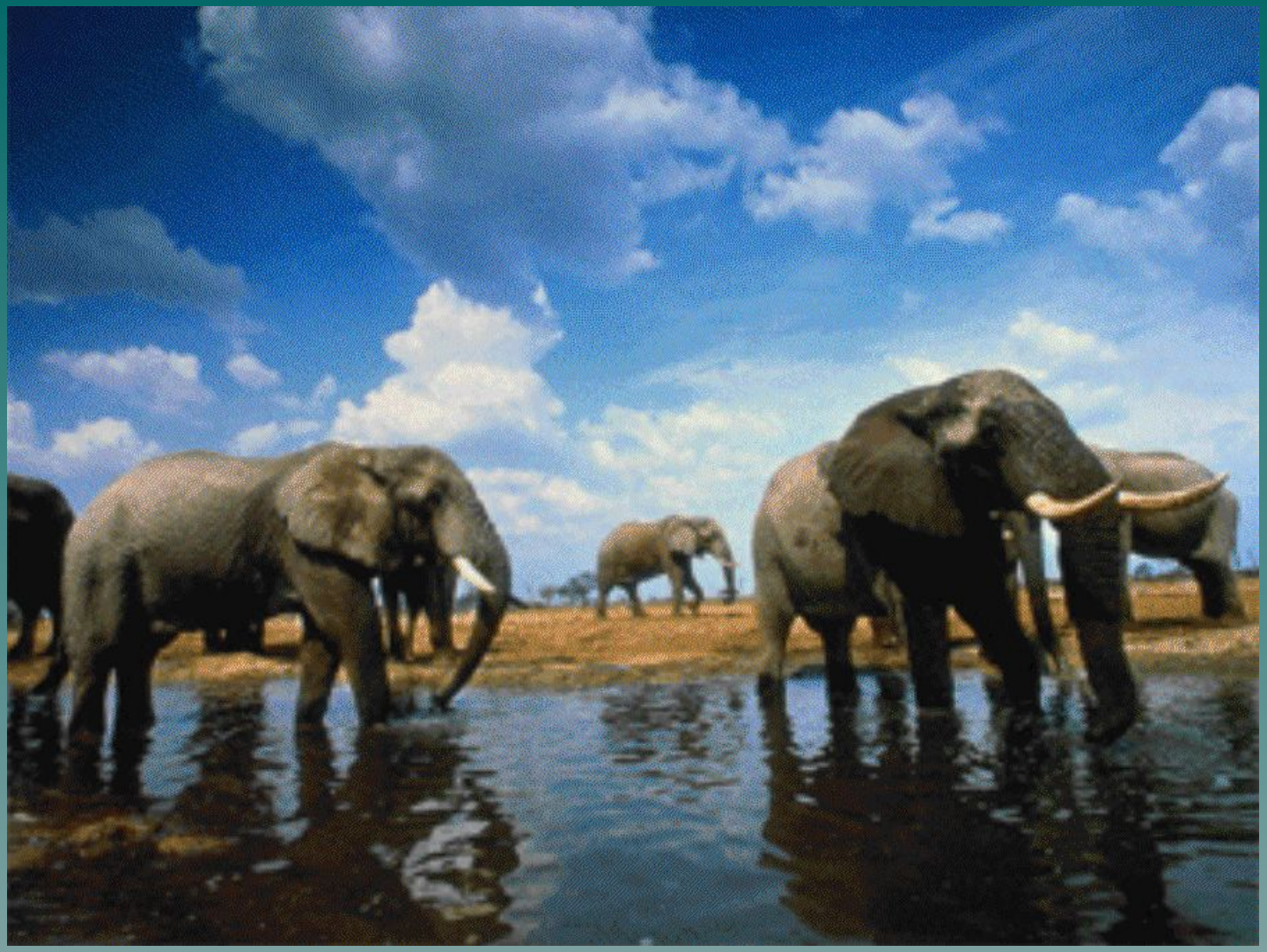

Слоны на водопое

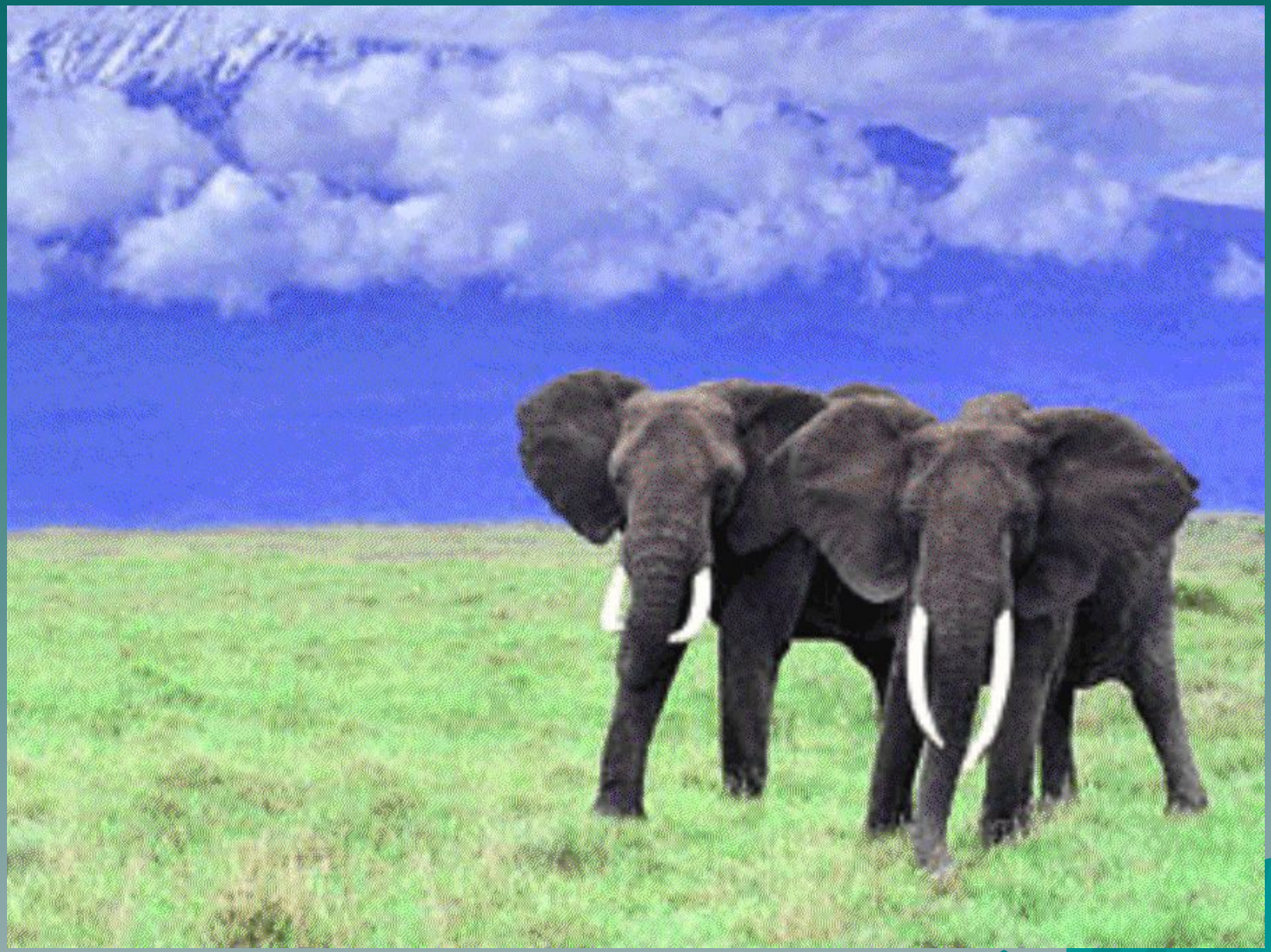

Хозяева саванны

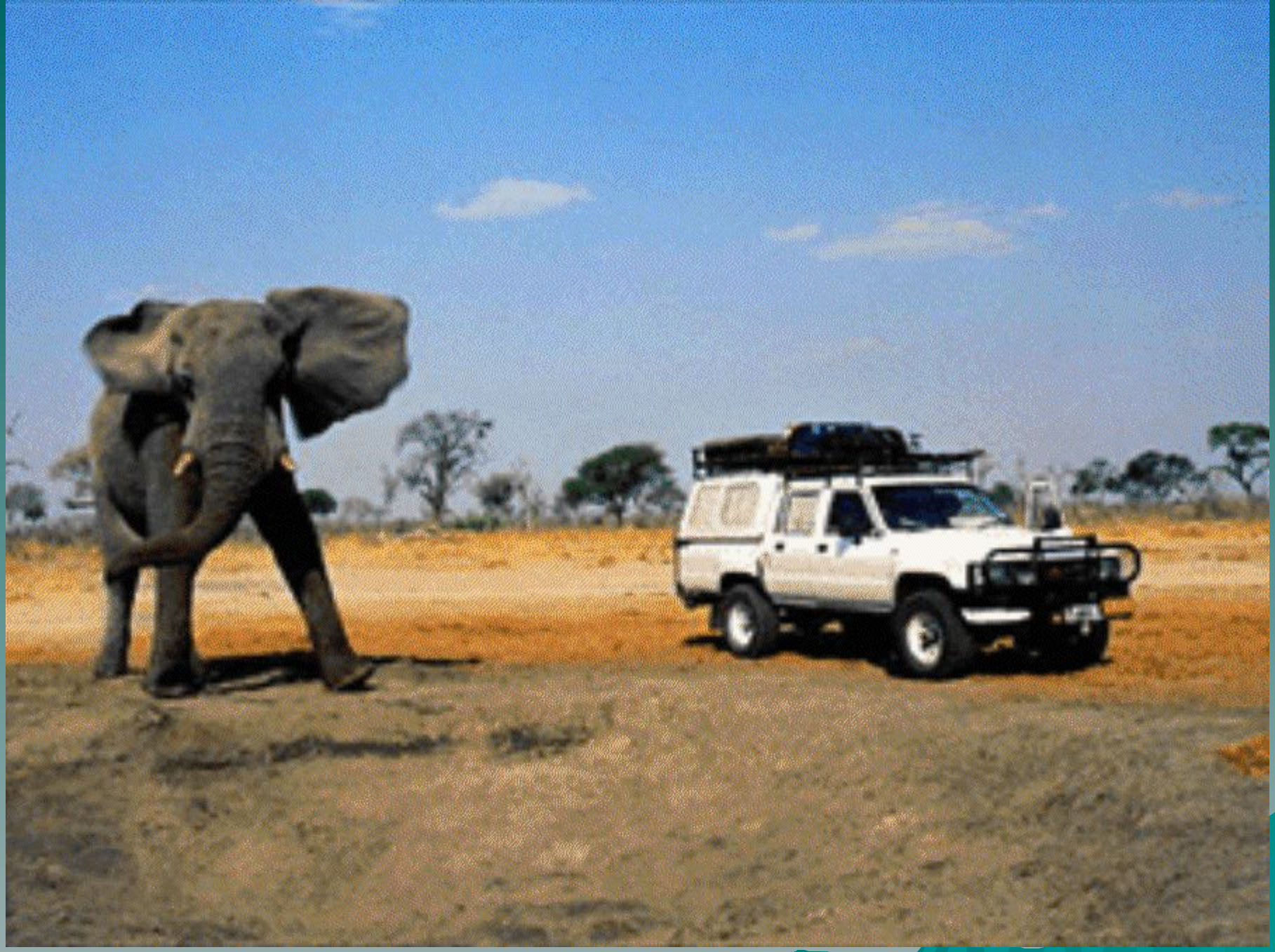

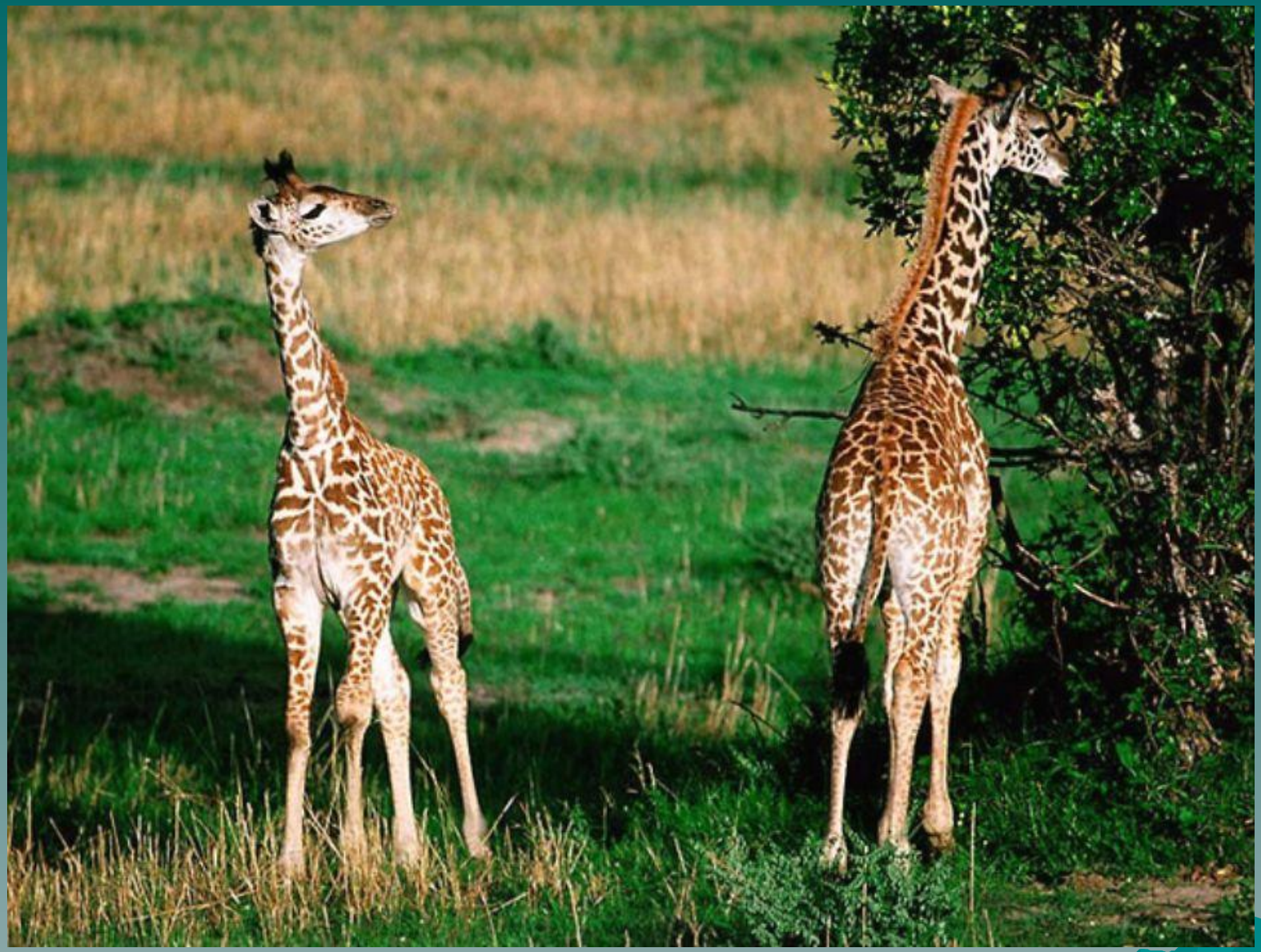

Самое высокое животное

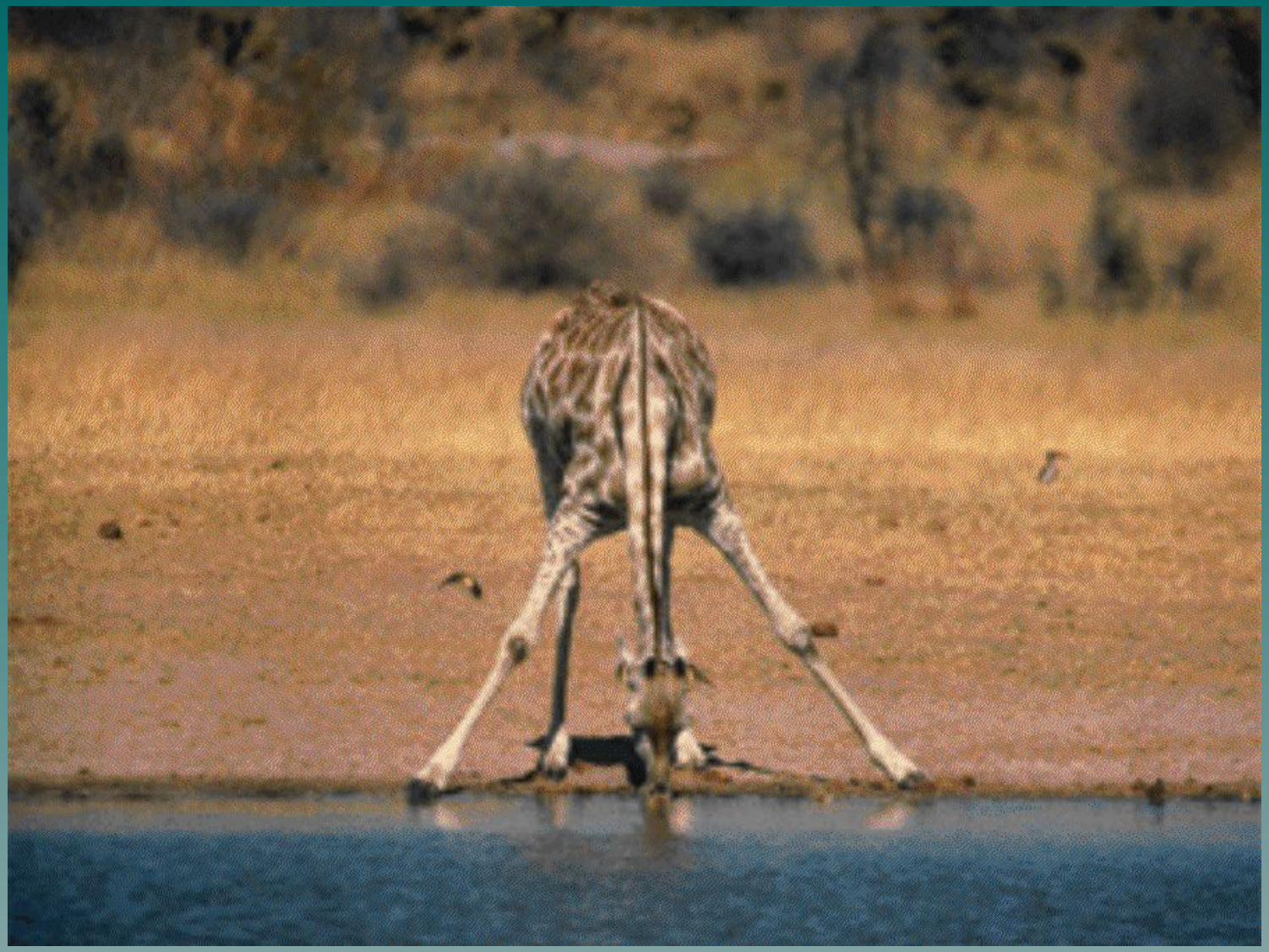

Воды напиться не совсем удобно

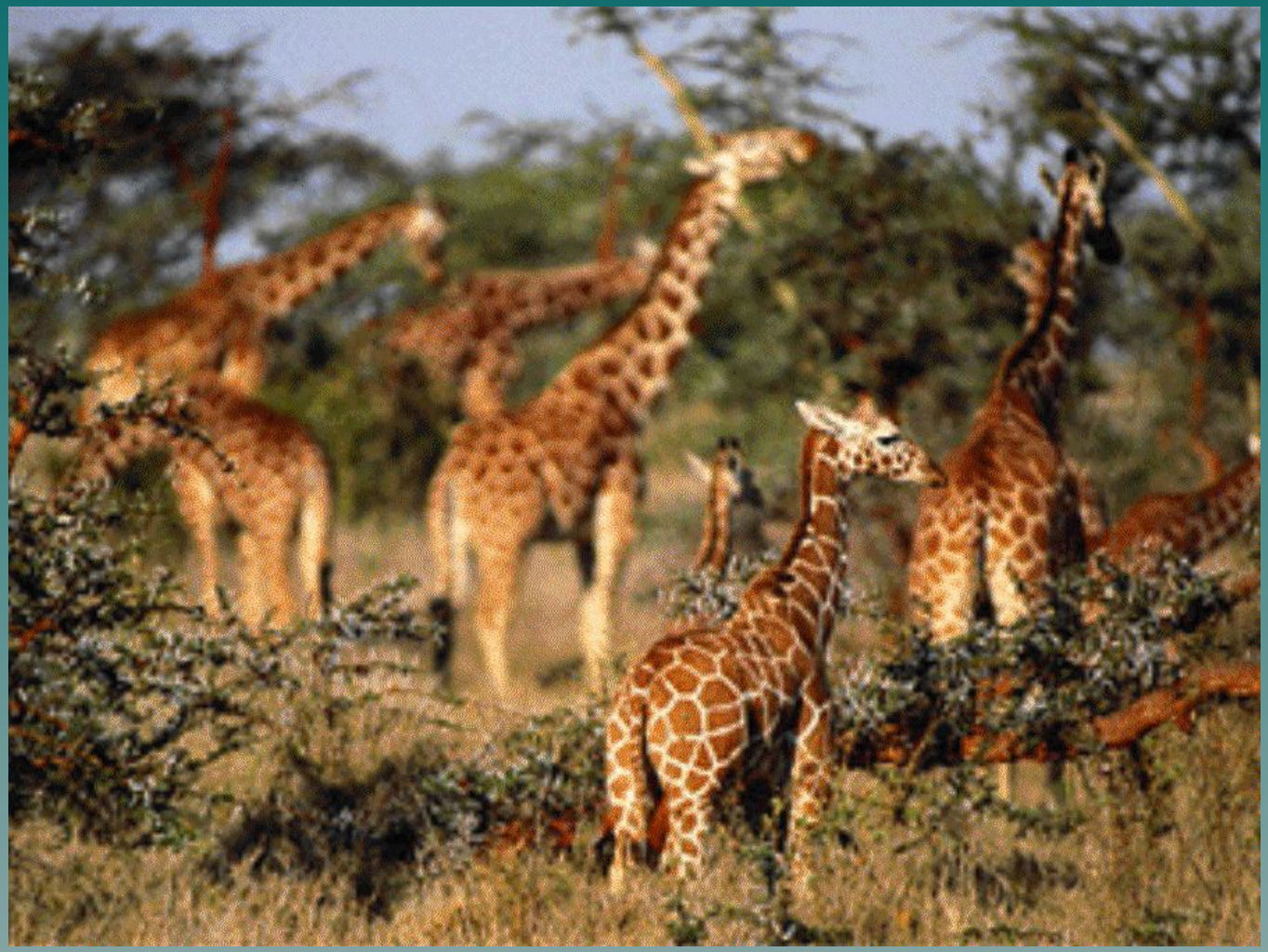

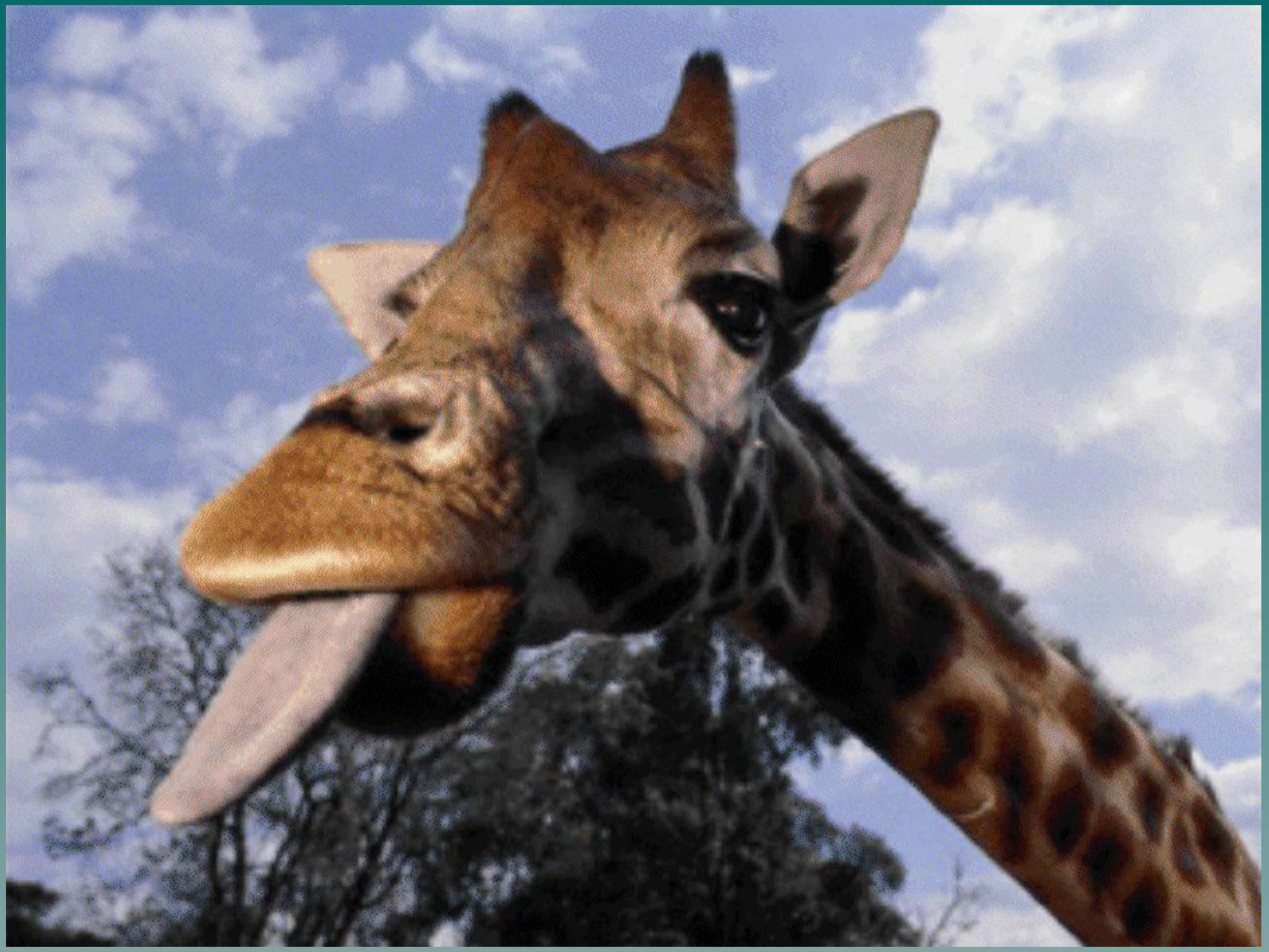

У меня есть чувство юмора

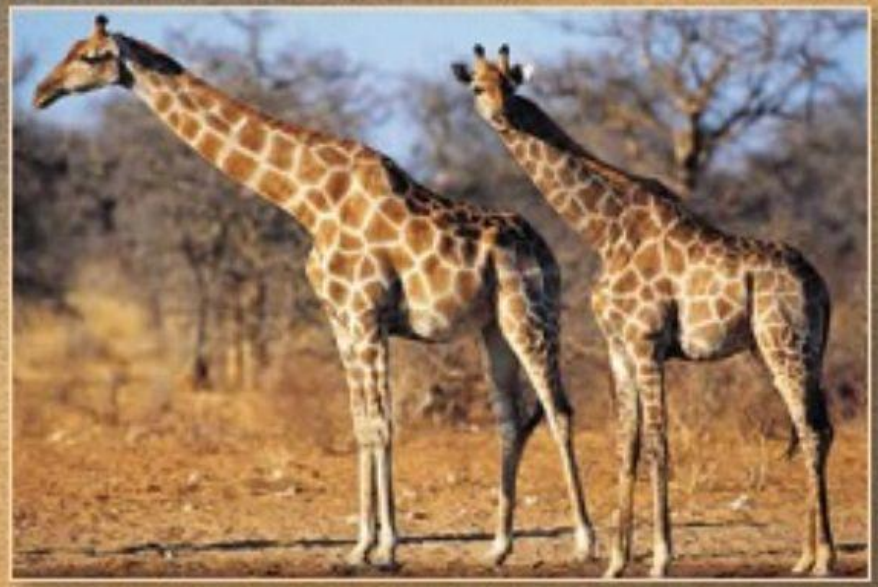

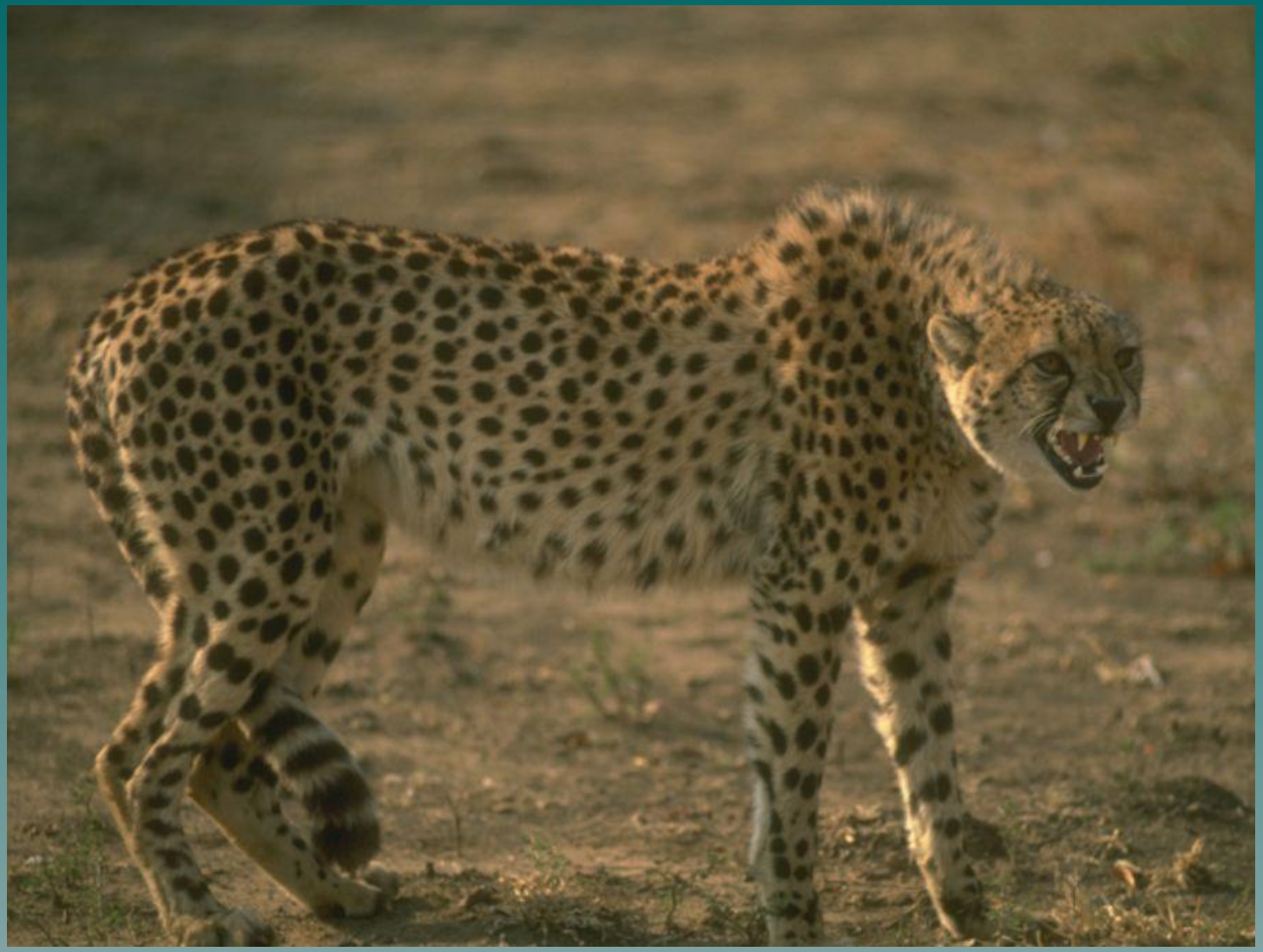

Самый быстроногий обитатель суши

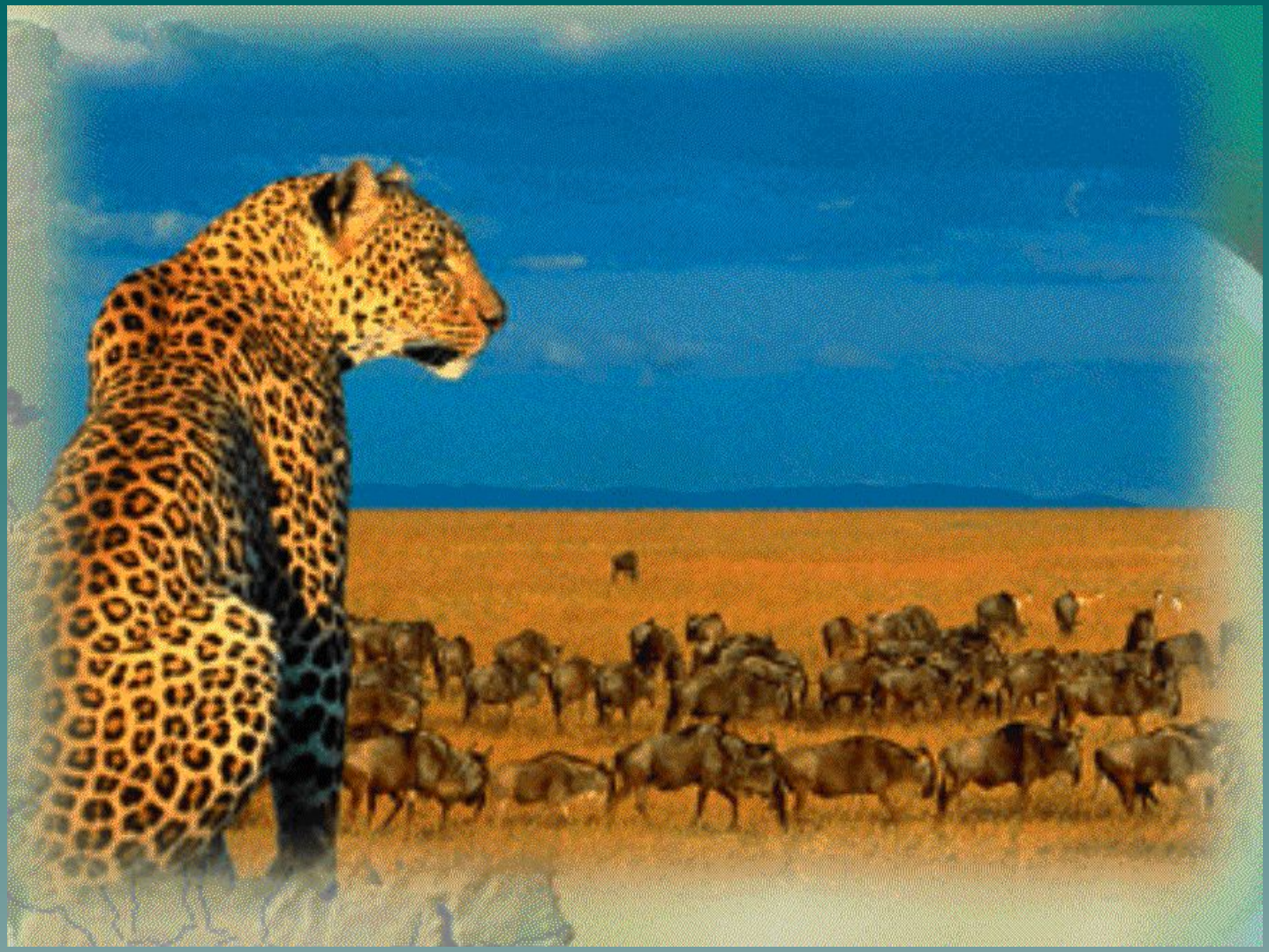

Сегодня я не голодный

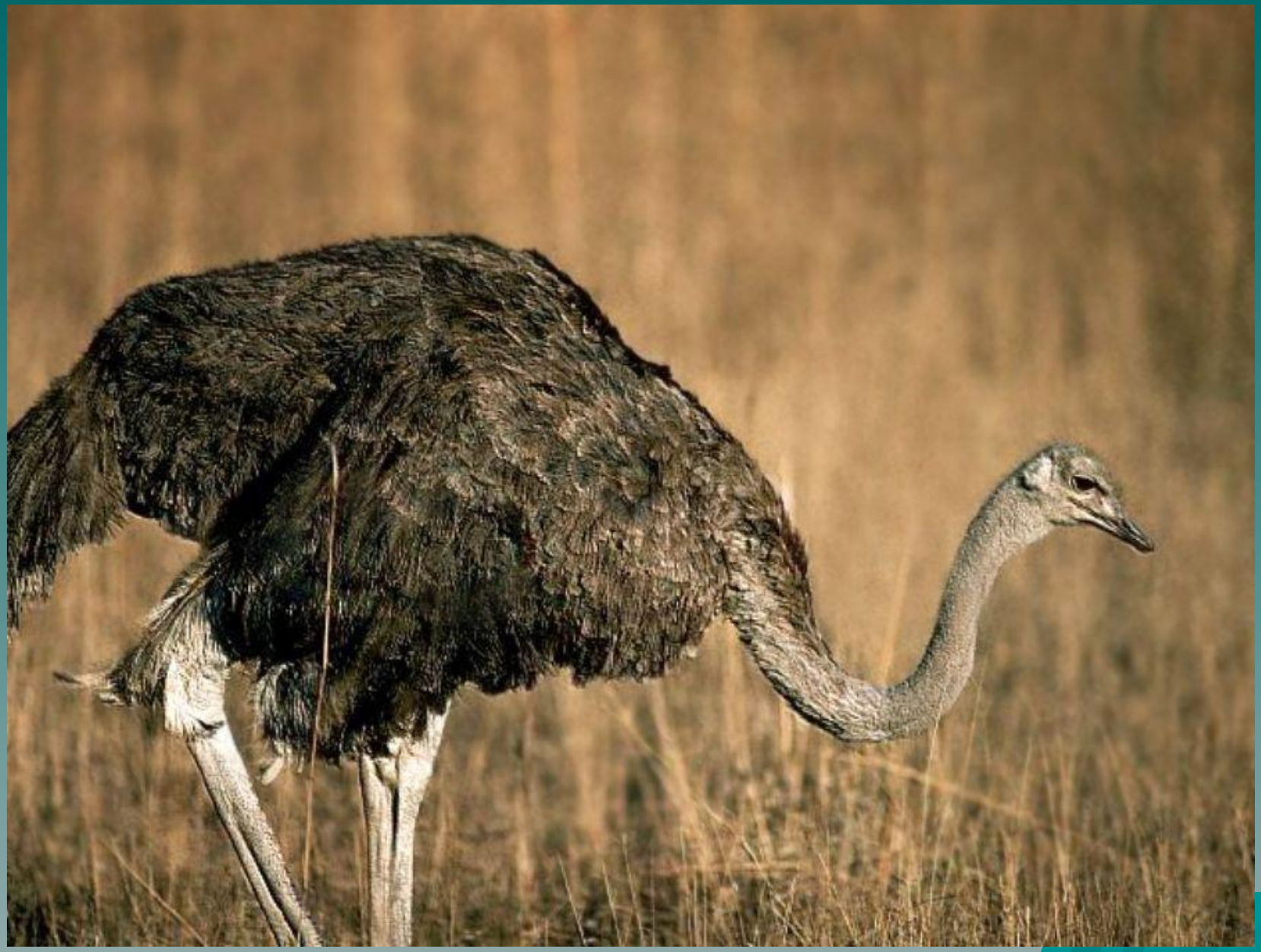

Африканский страус - самая большая птица

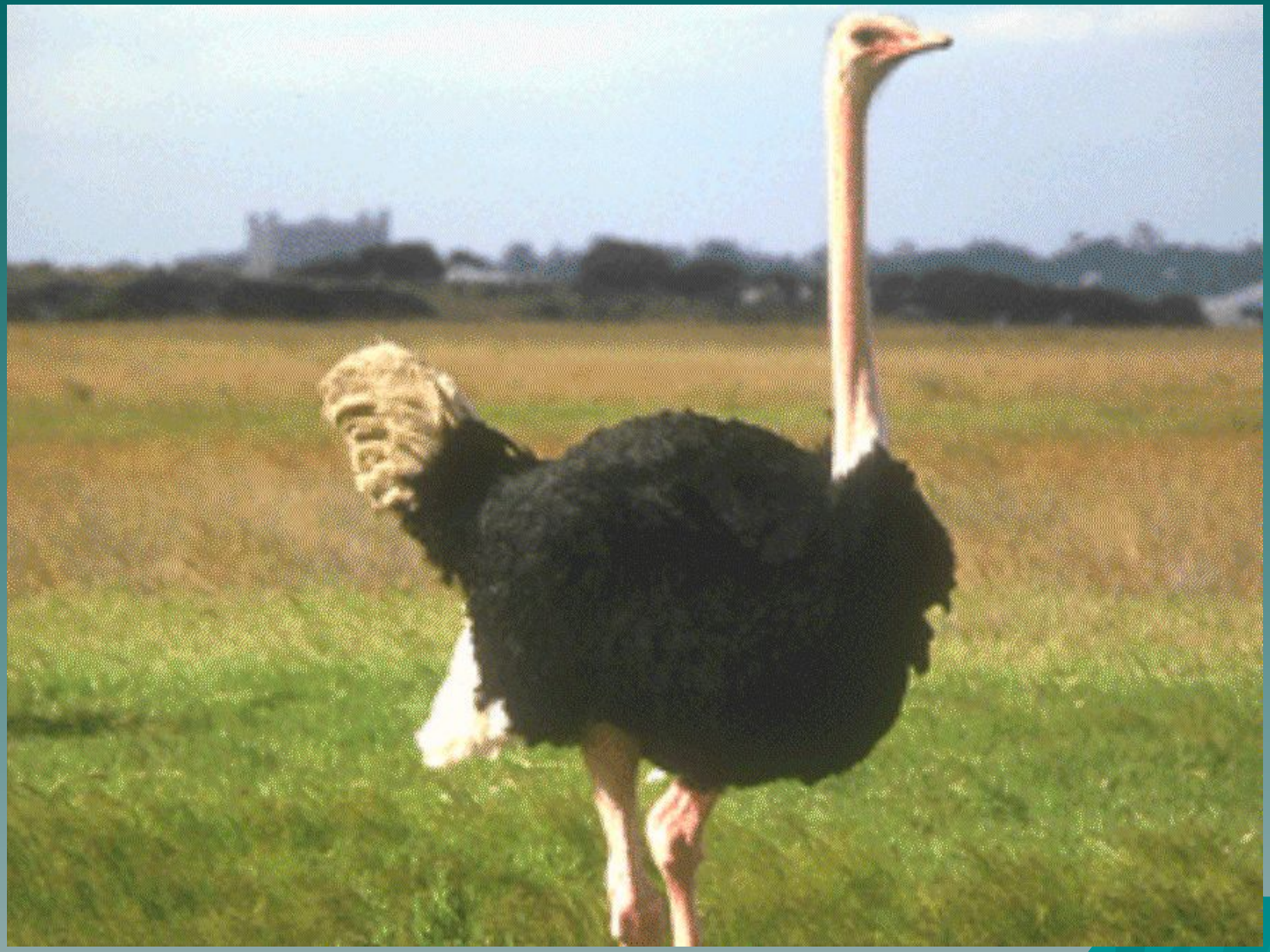

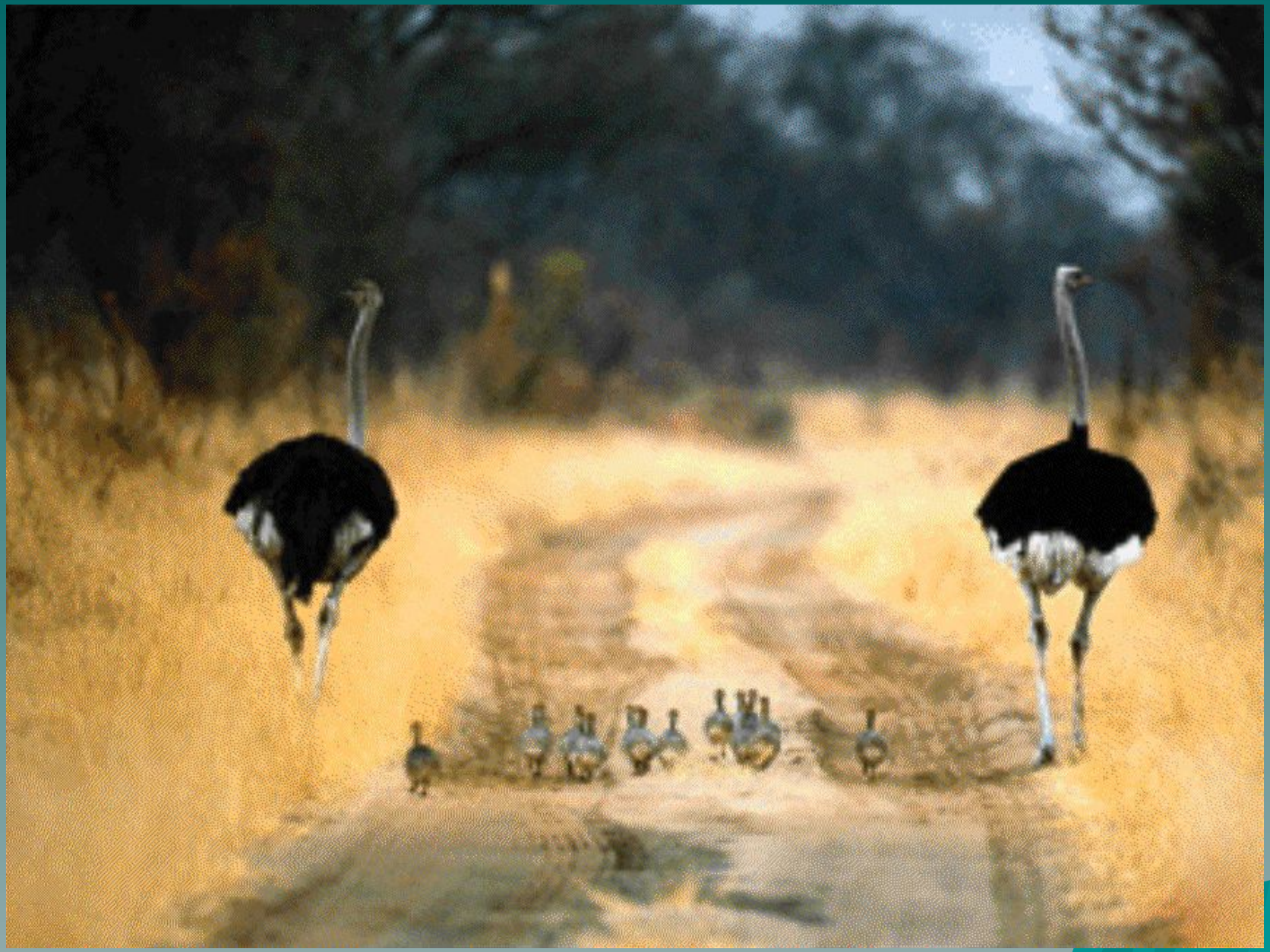

Страусы с выводком

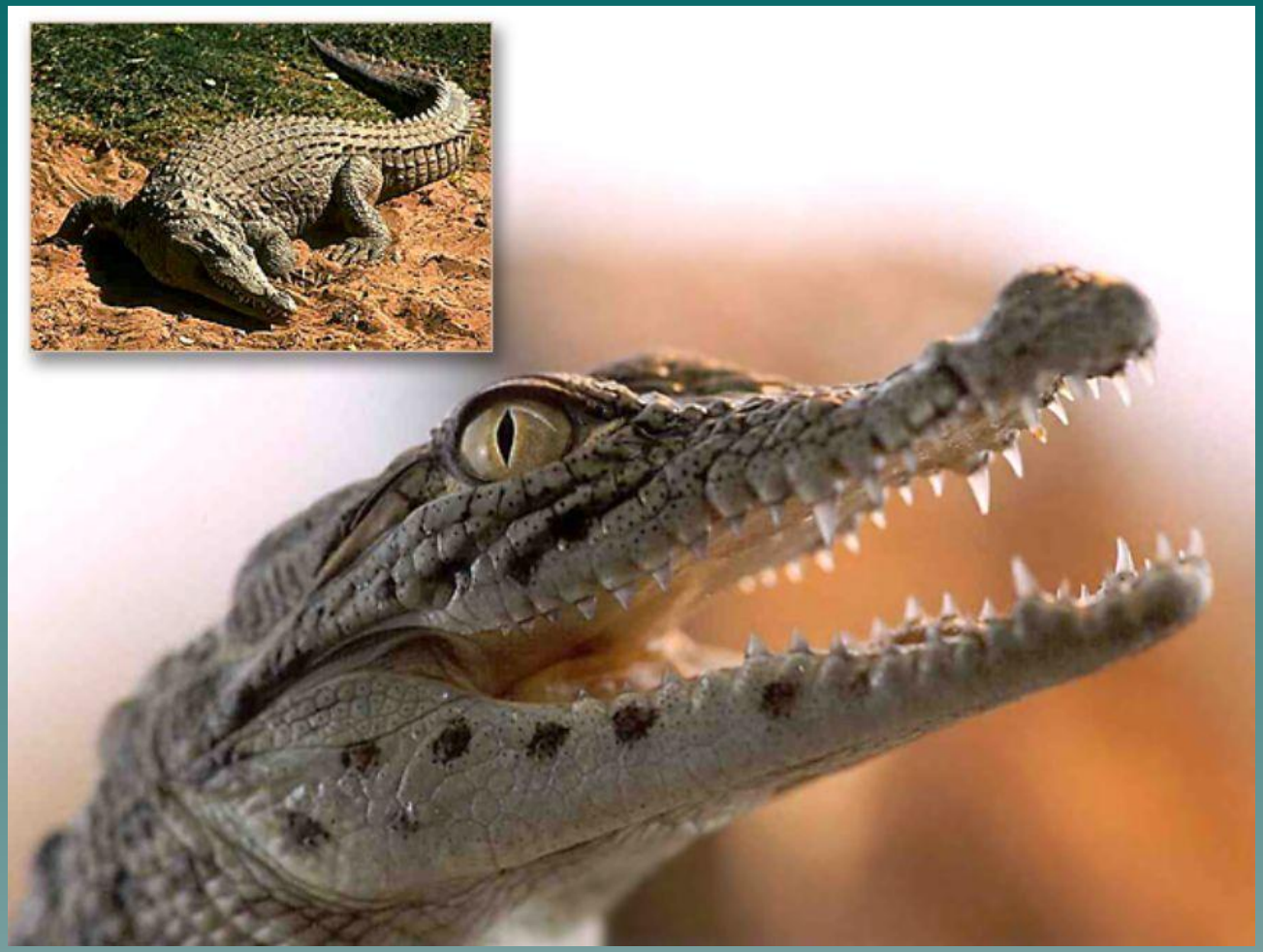

Нильский крокодил самый большой

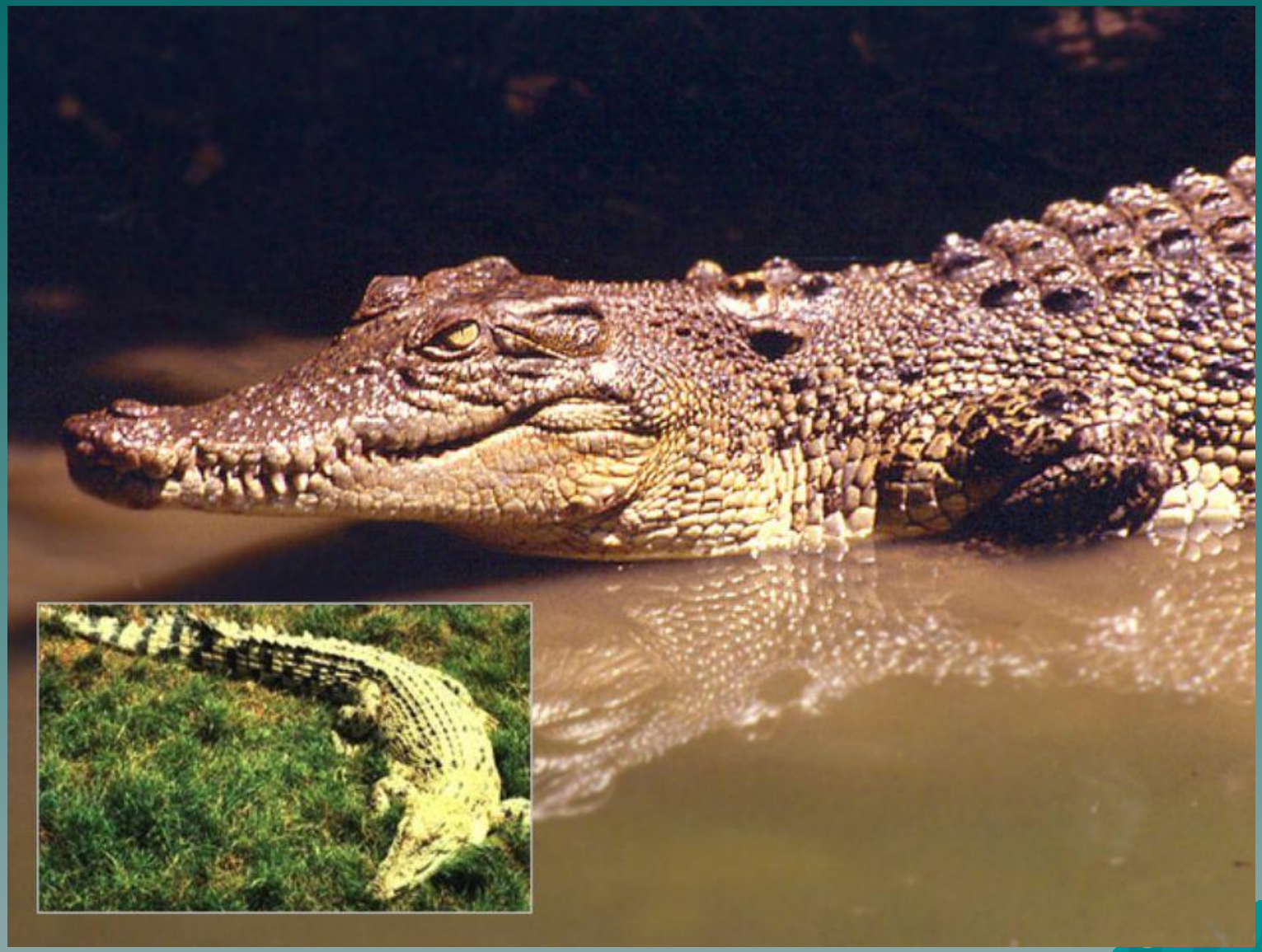

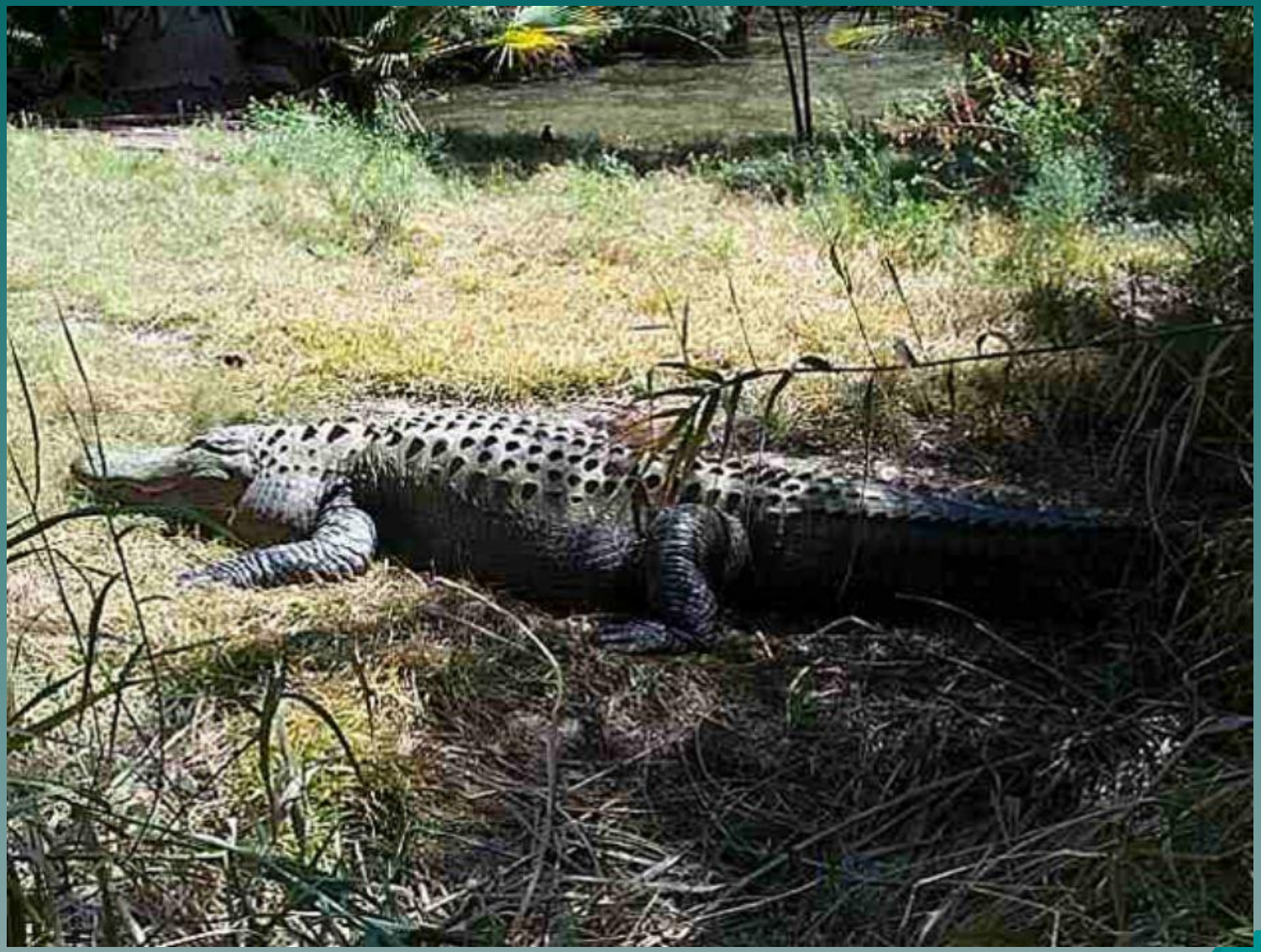

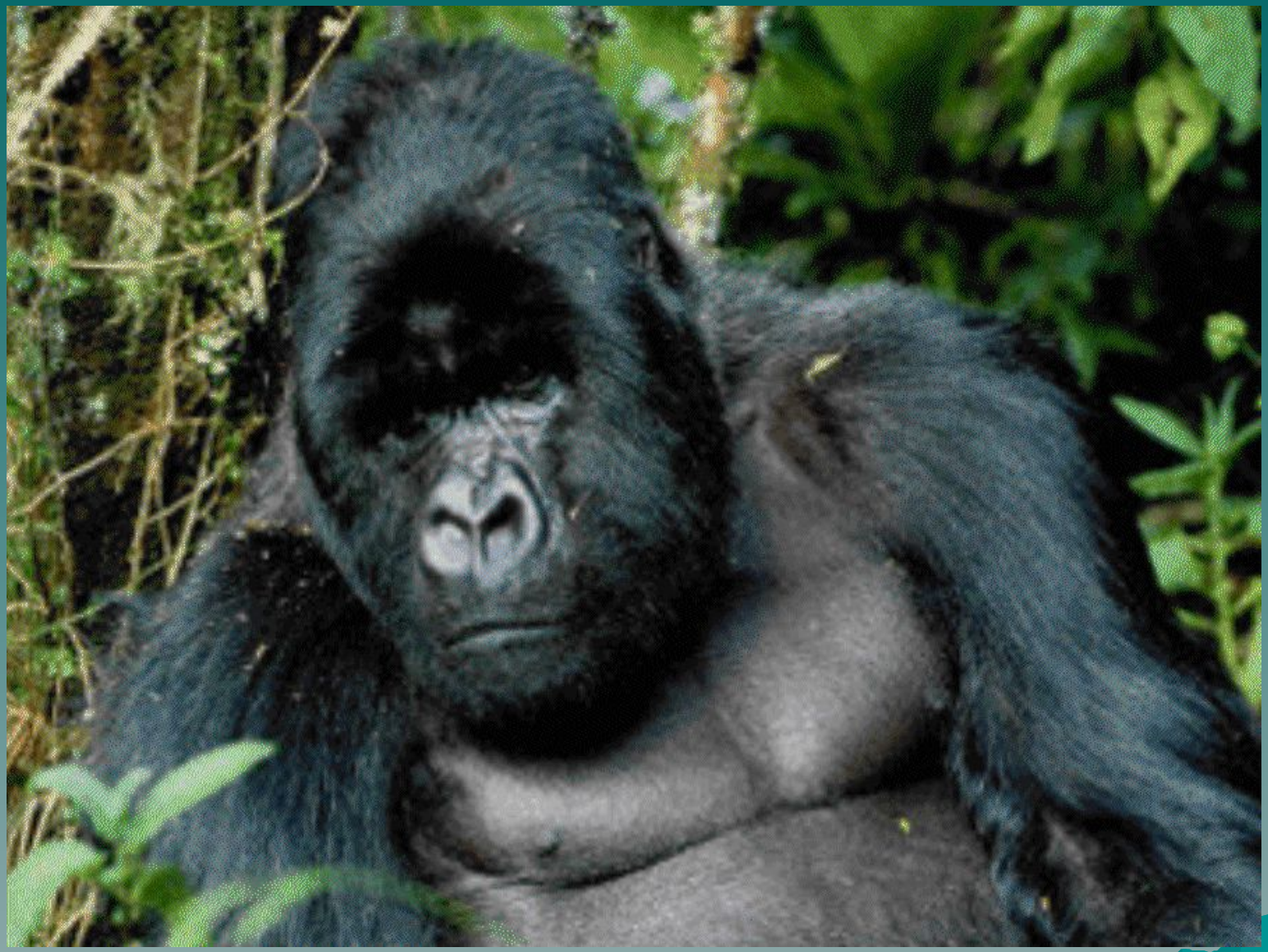

Горилла - самая большая человекообразная обезьяна

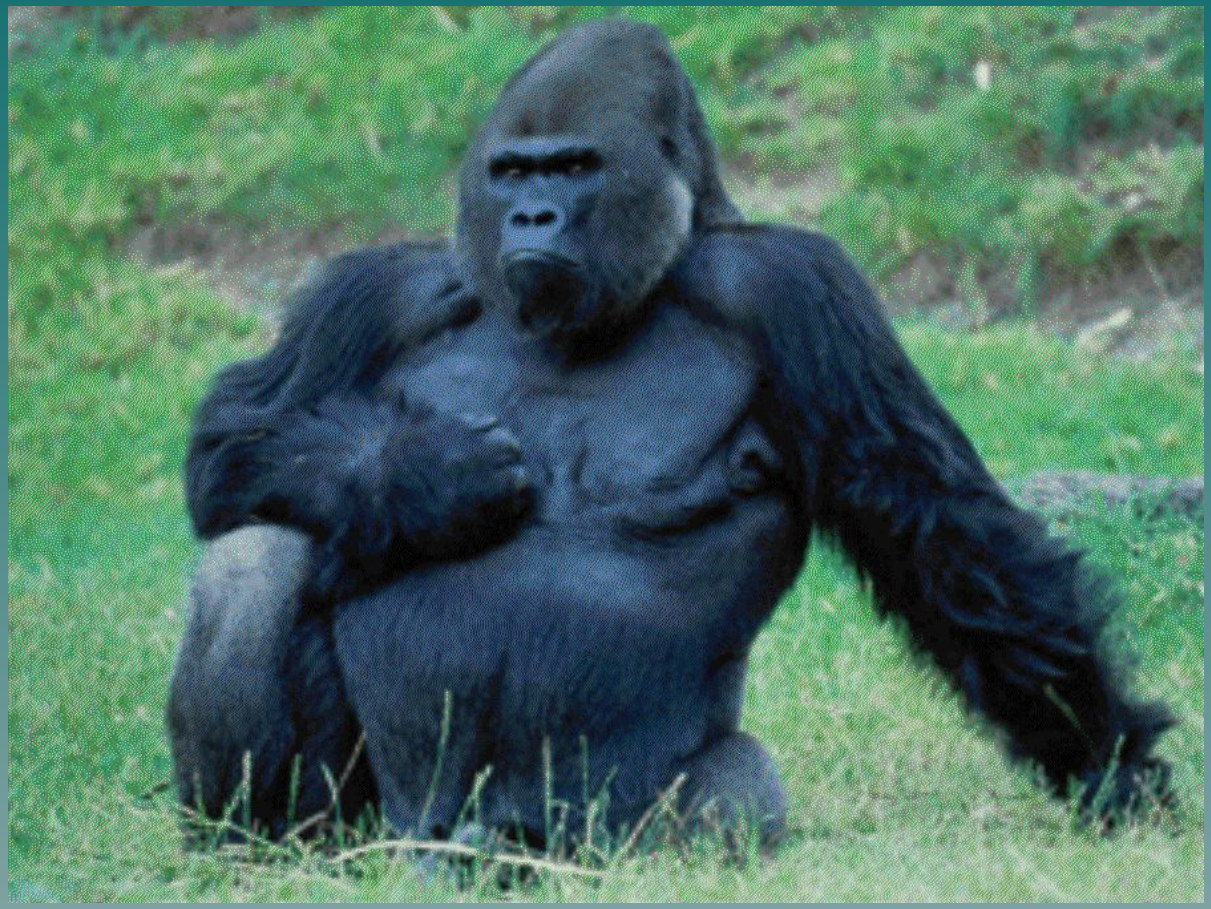

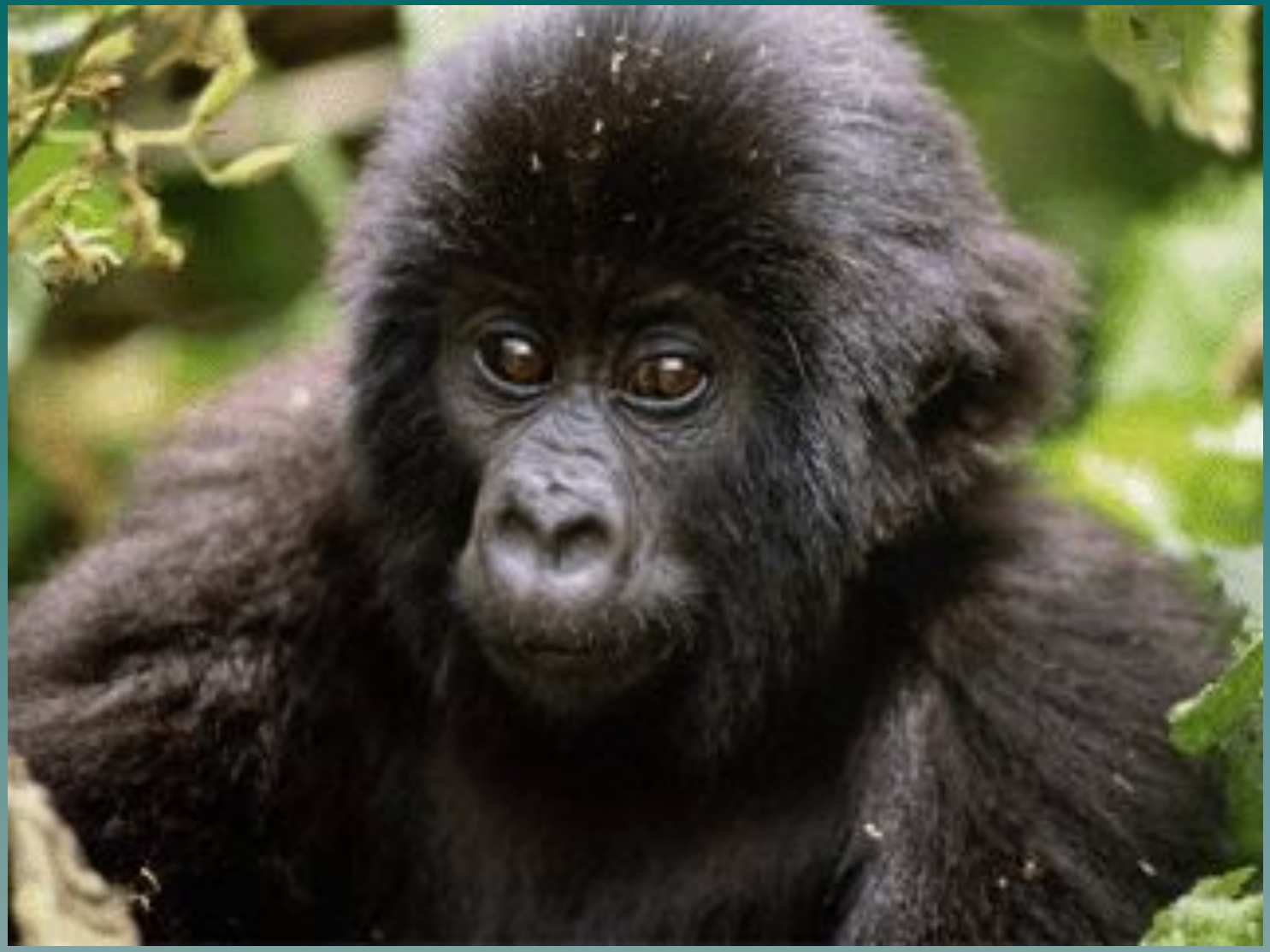

Детёныш гориллы

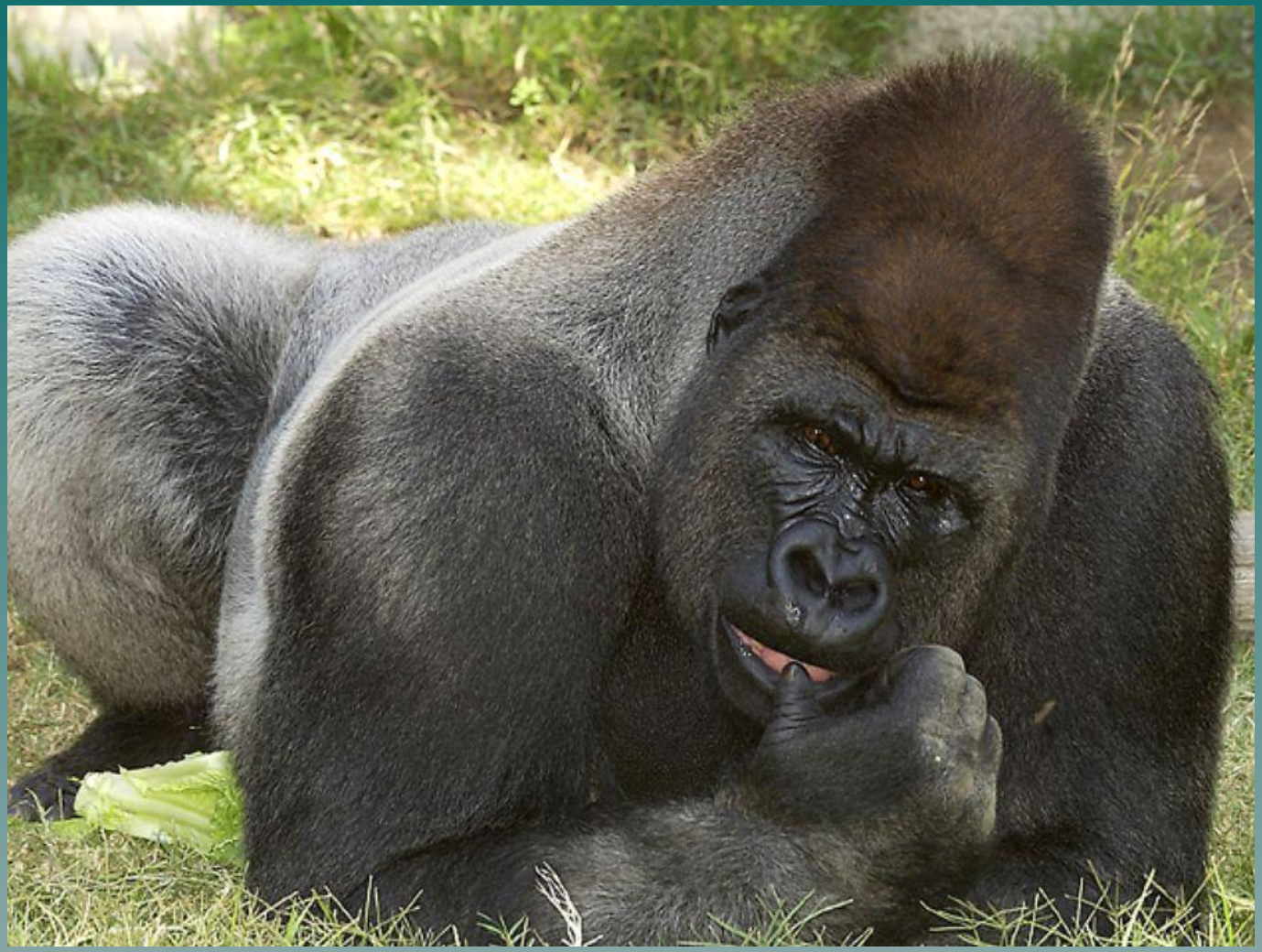

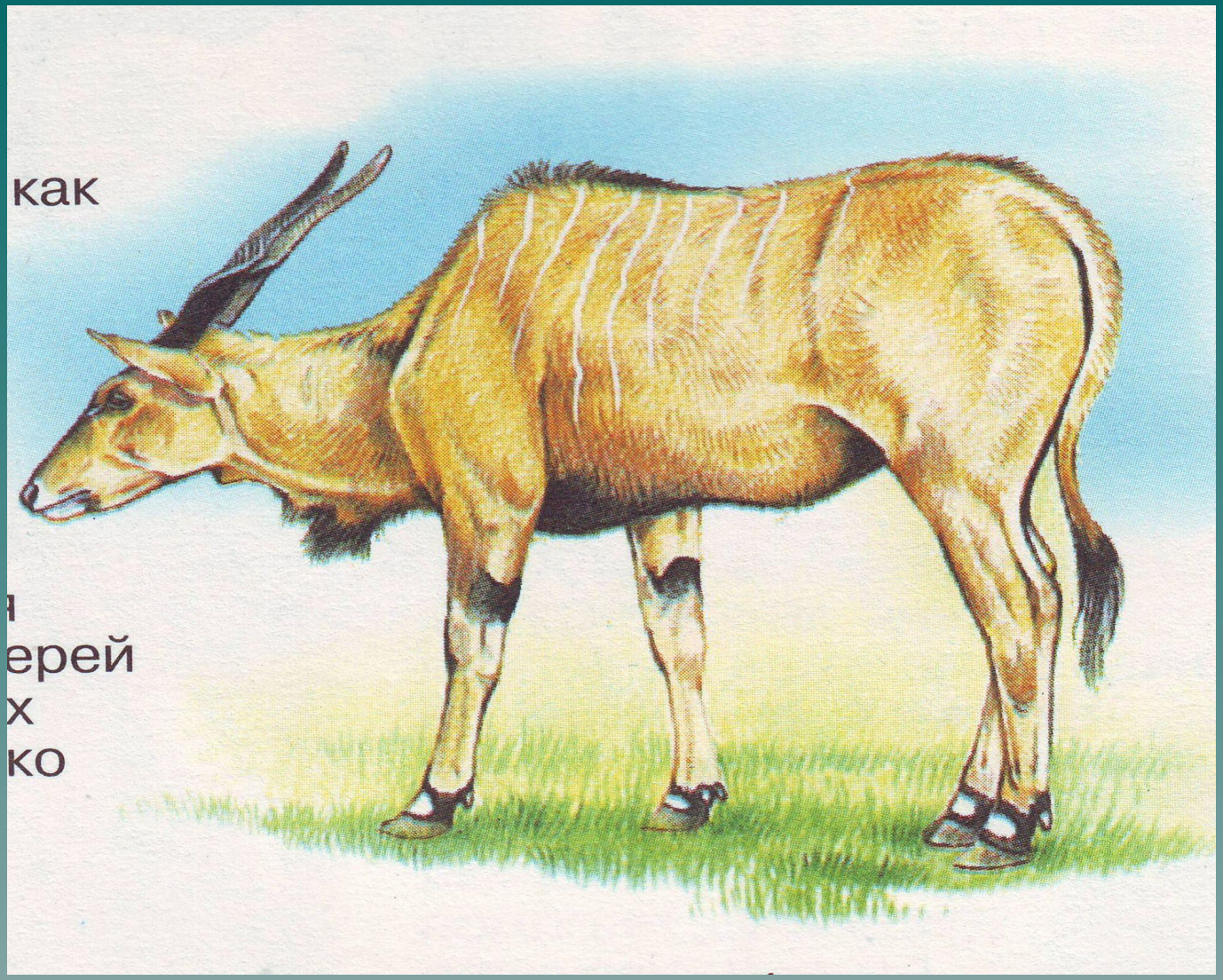

Антилопа «Канна» - самая большая антилопа

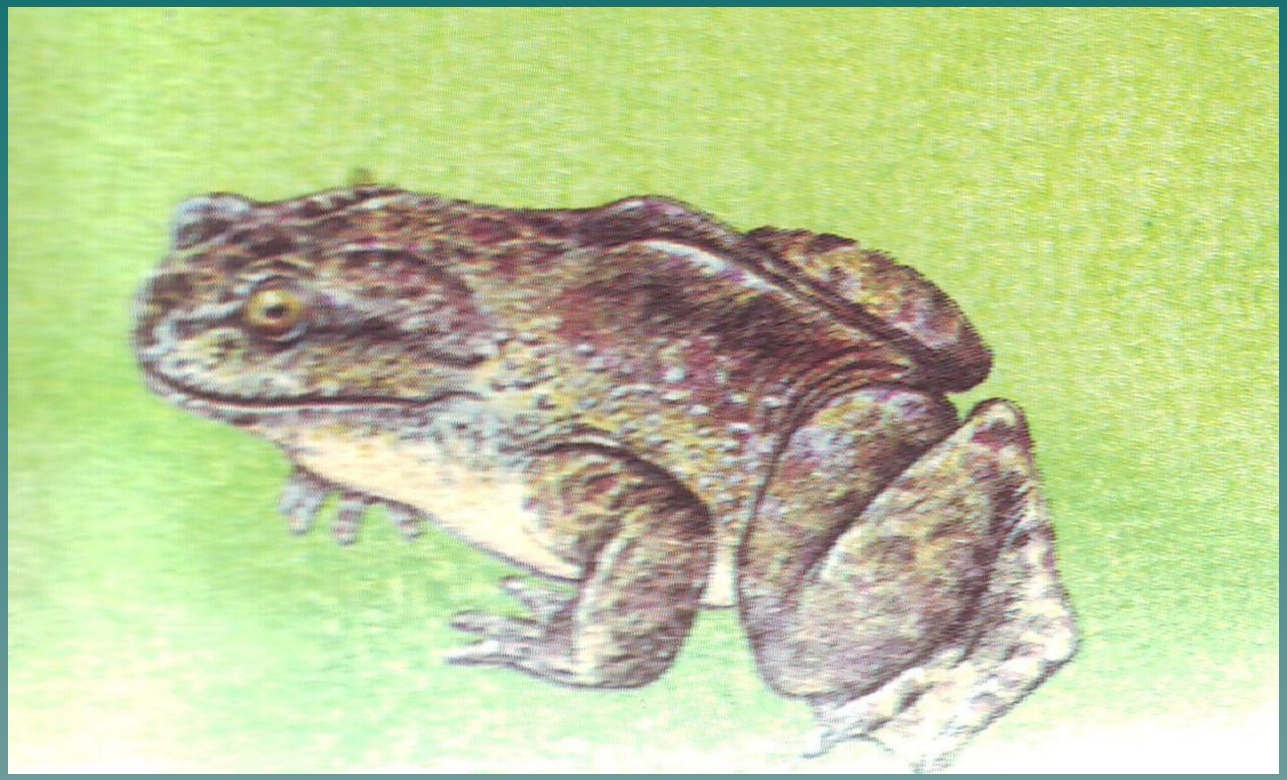

Лягушка ГОЛИАФ - самая большая лягушка на земле

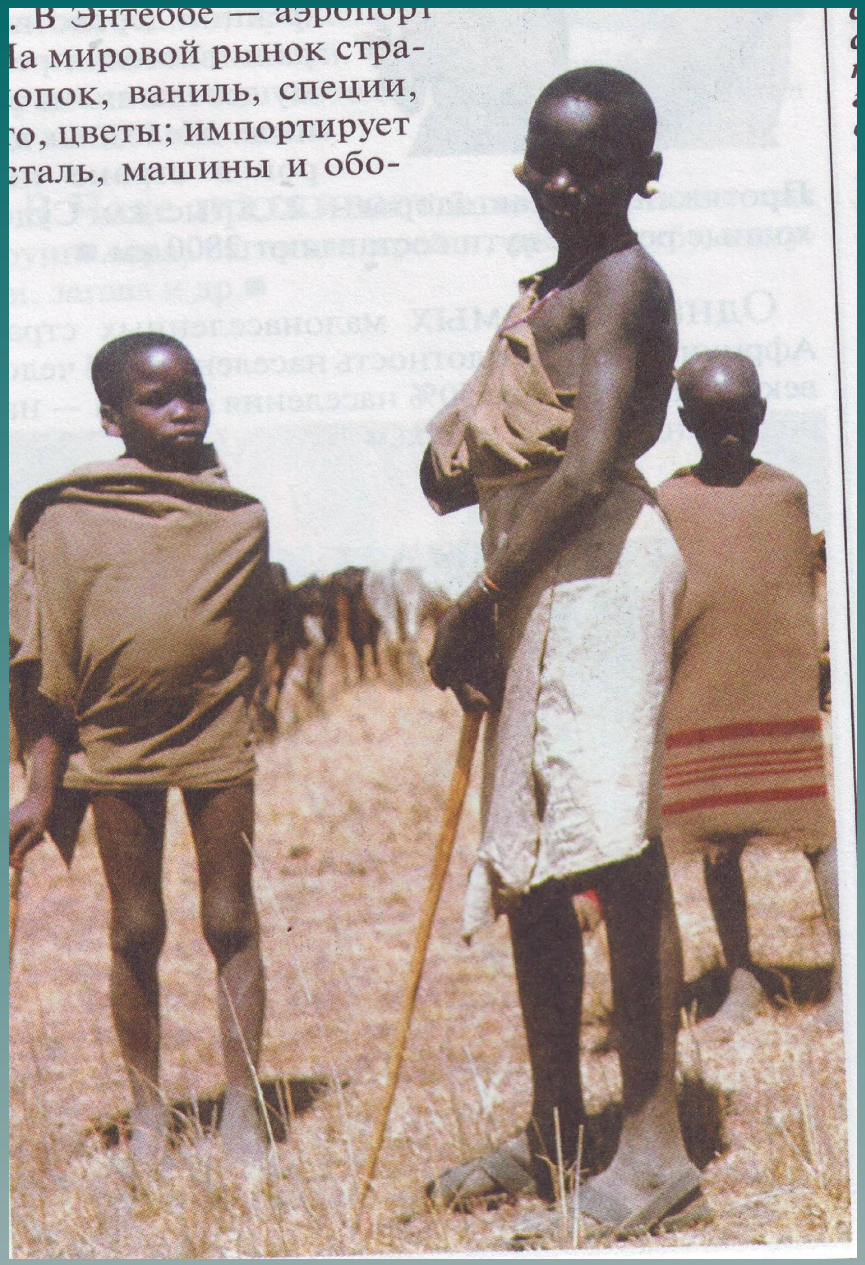

Карамаджонги - самые высокие люди, средний рост 180-190 см

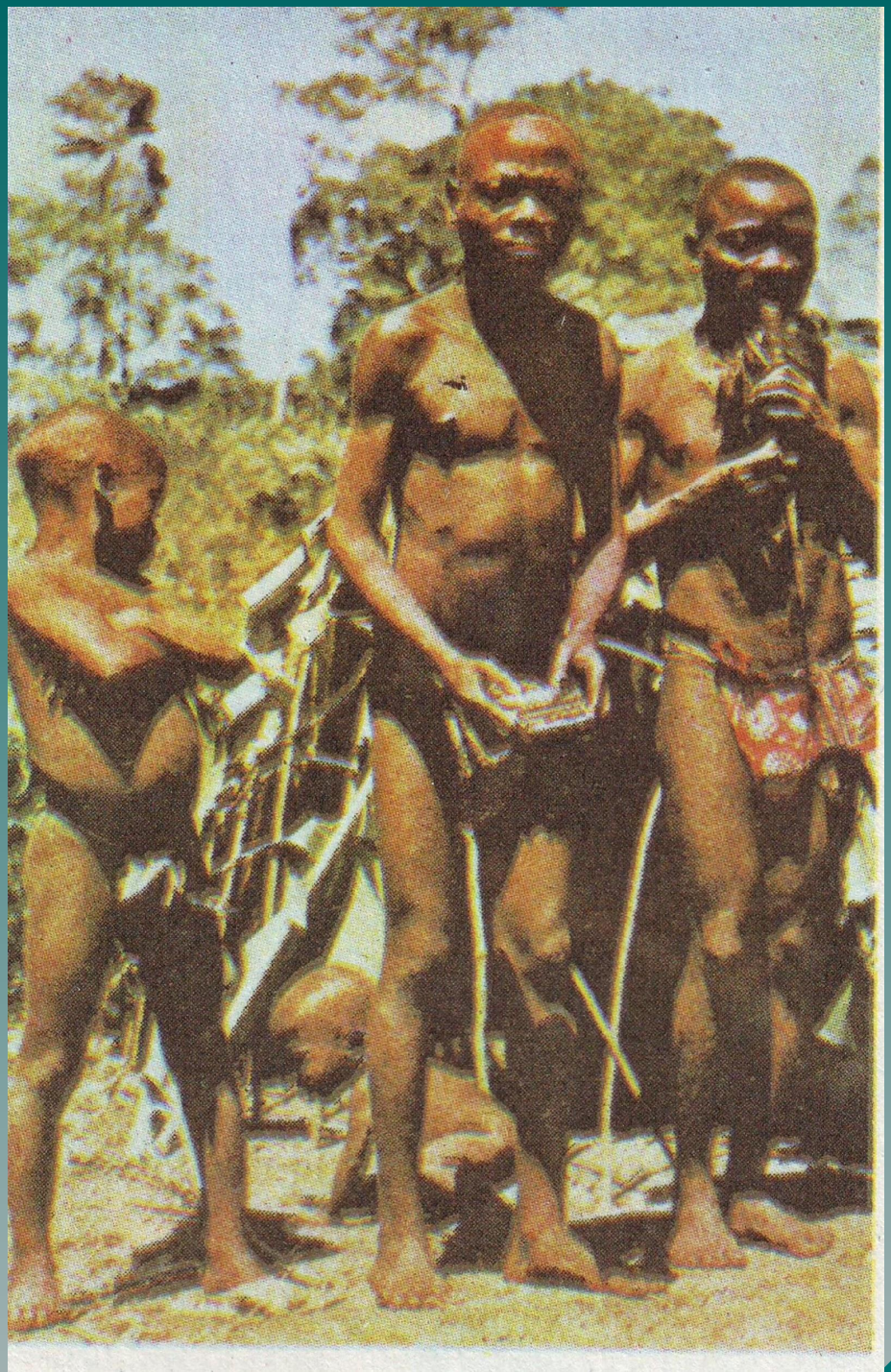

Пигмеи БАМБУТИ - самые низкие люди на земле, средний рост 130 - 145 см

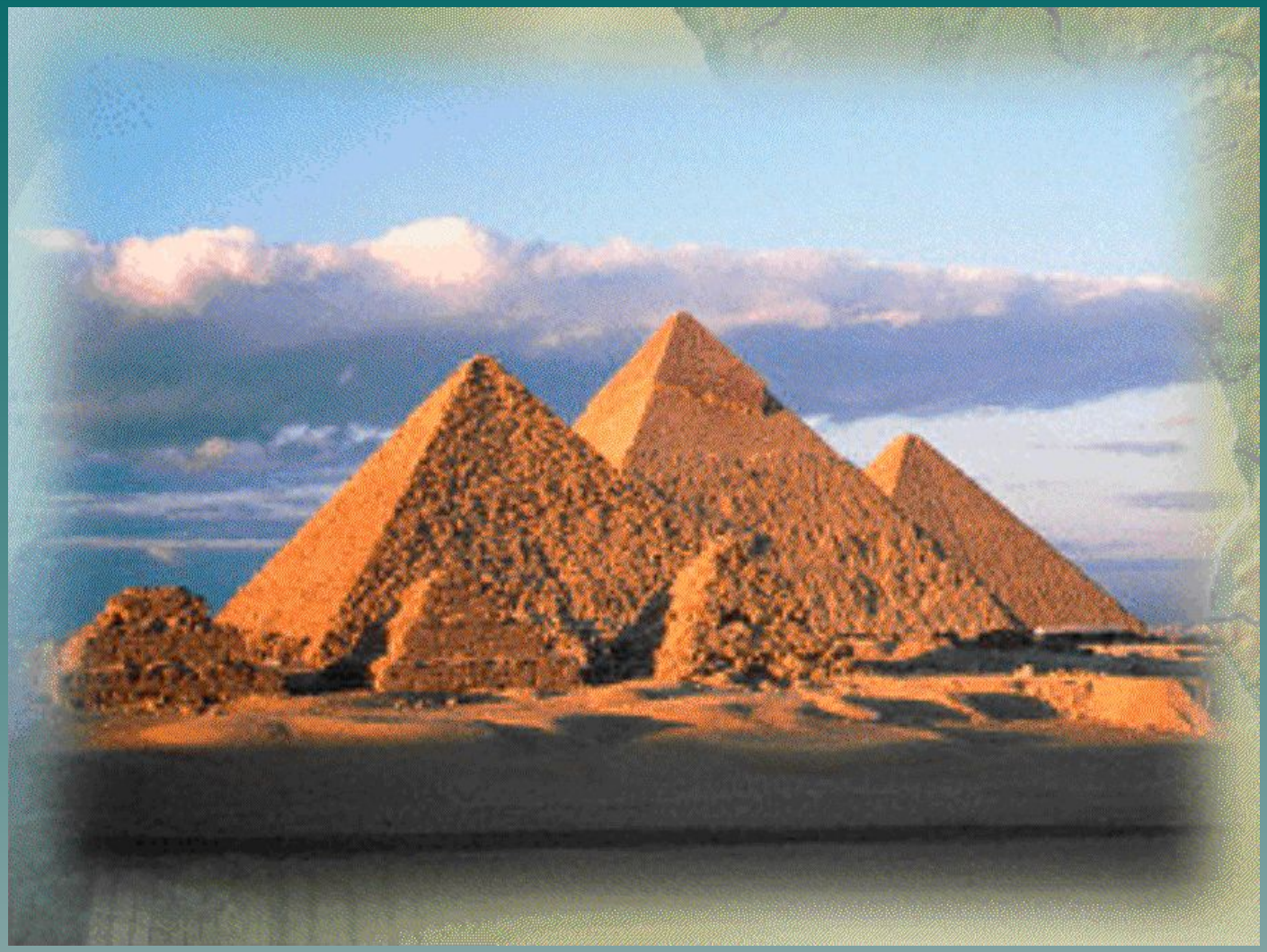

Памятники архитектуры - Египетские пирамиды

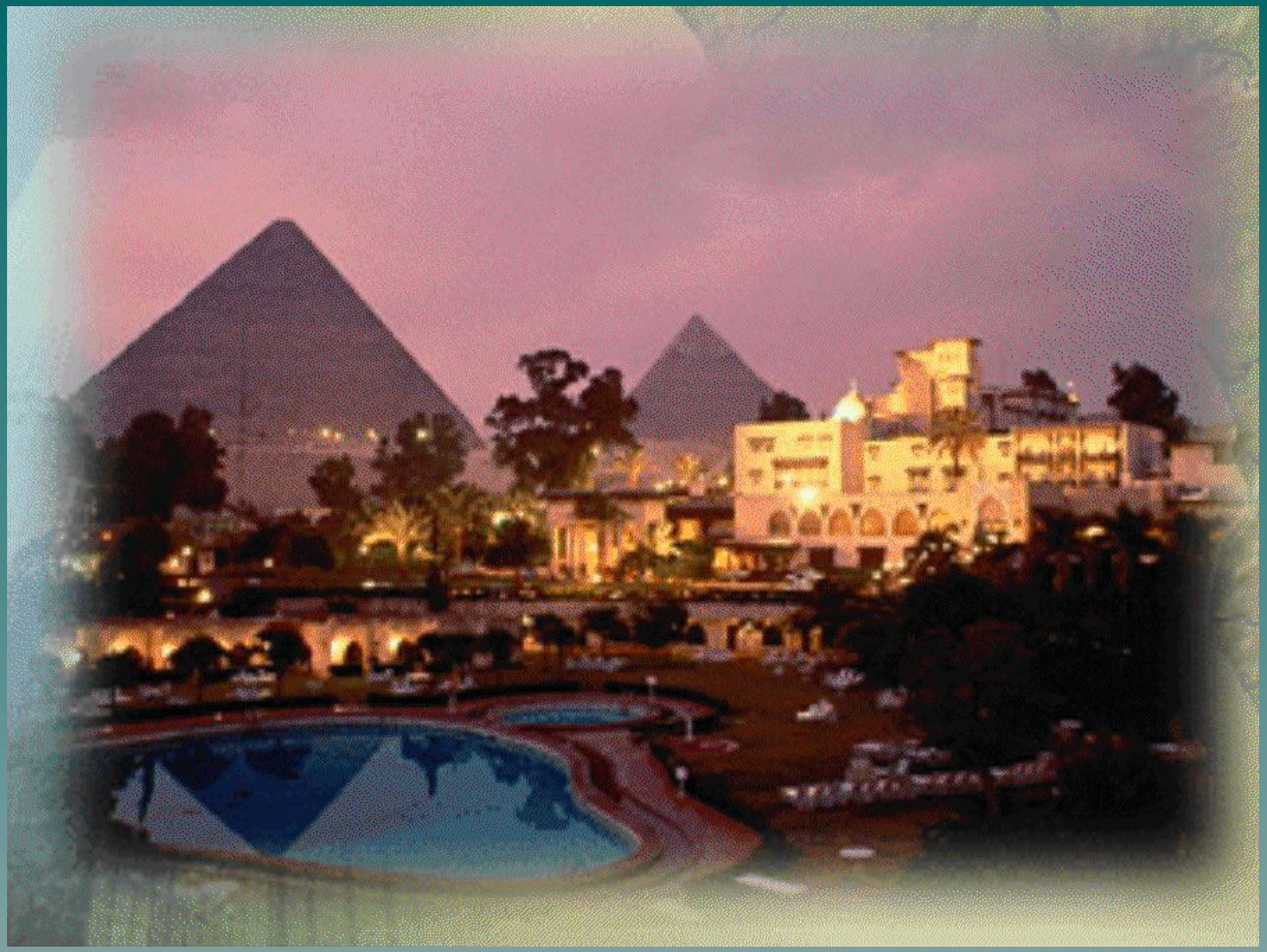

Ночной Каир

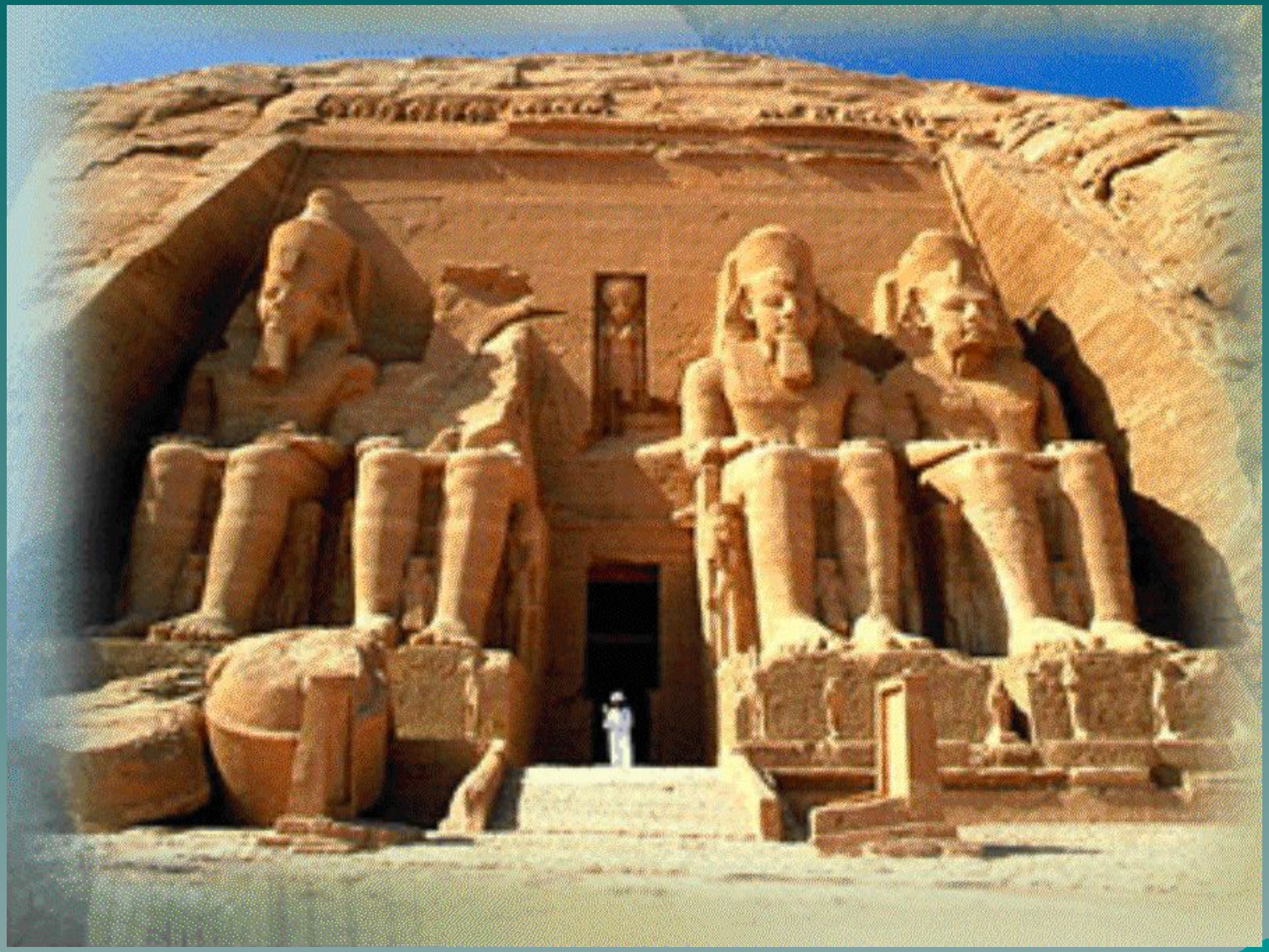

Вход в пирамиды строго охраняется

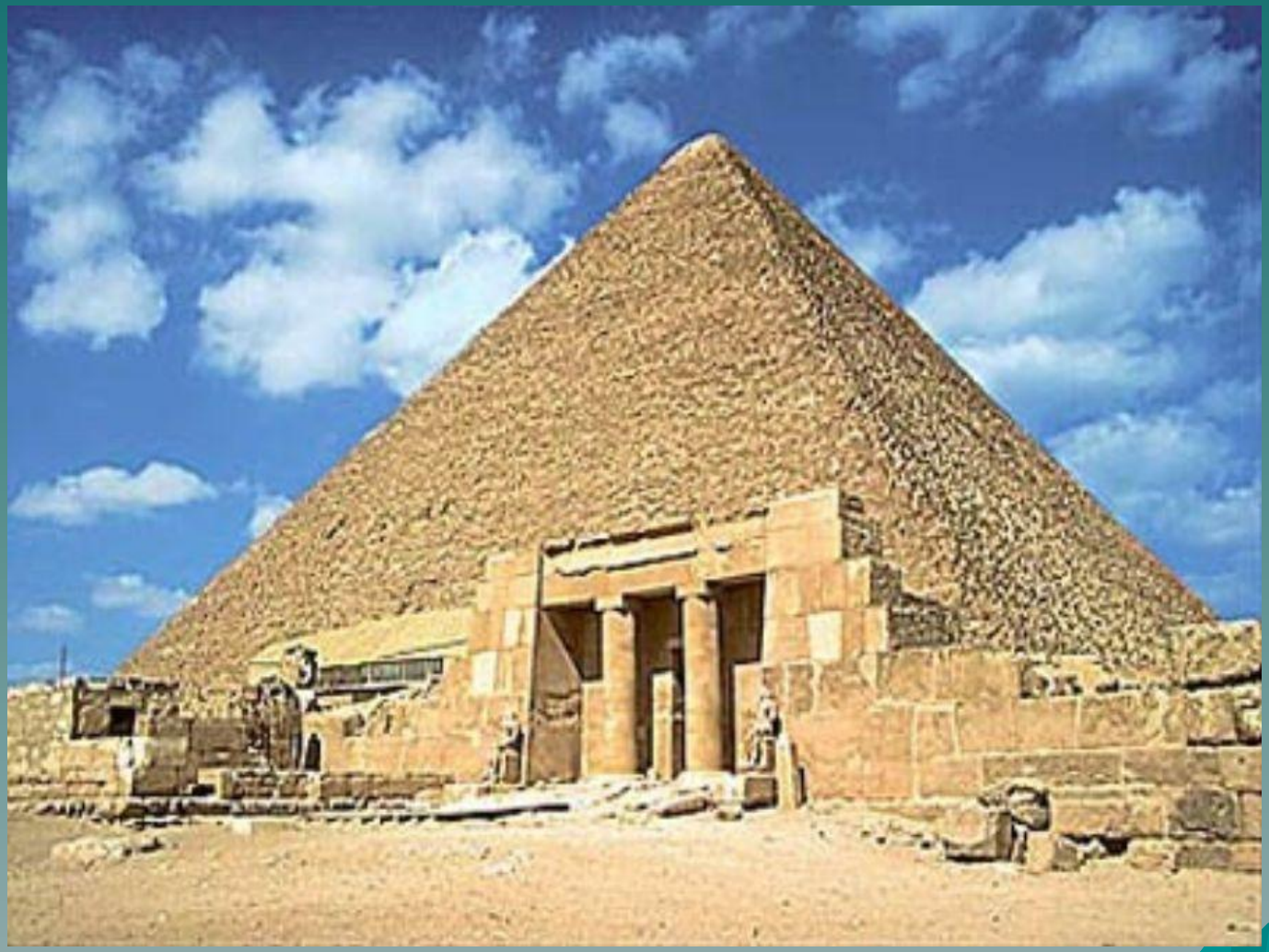

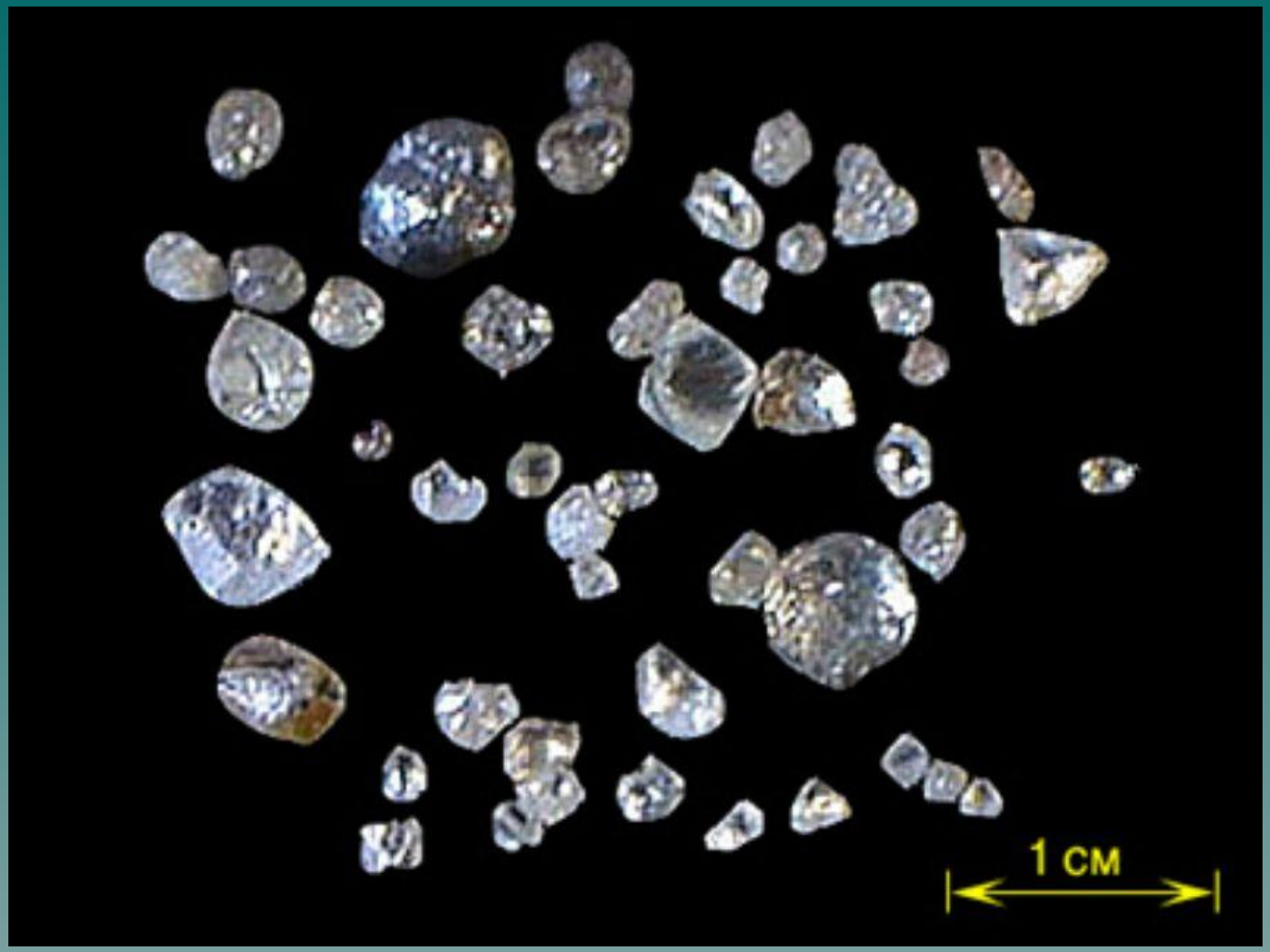

Алмазное богатство Африки

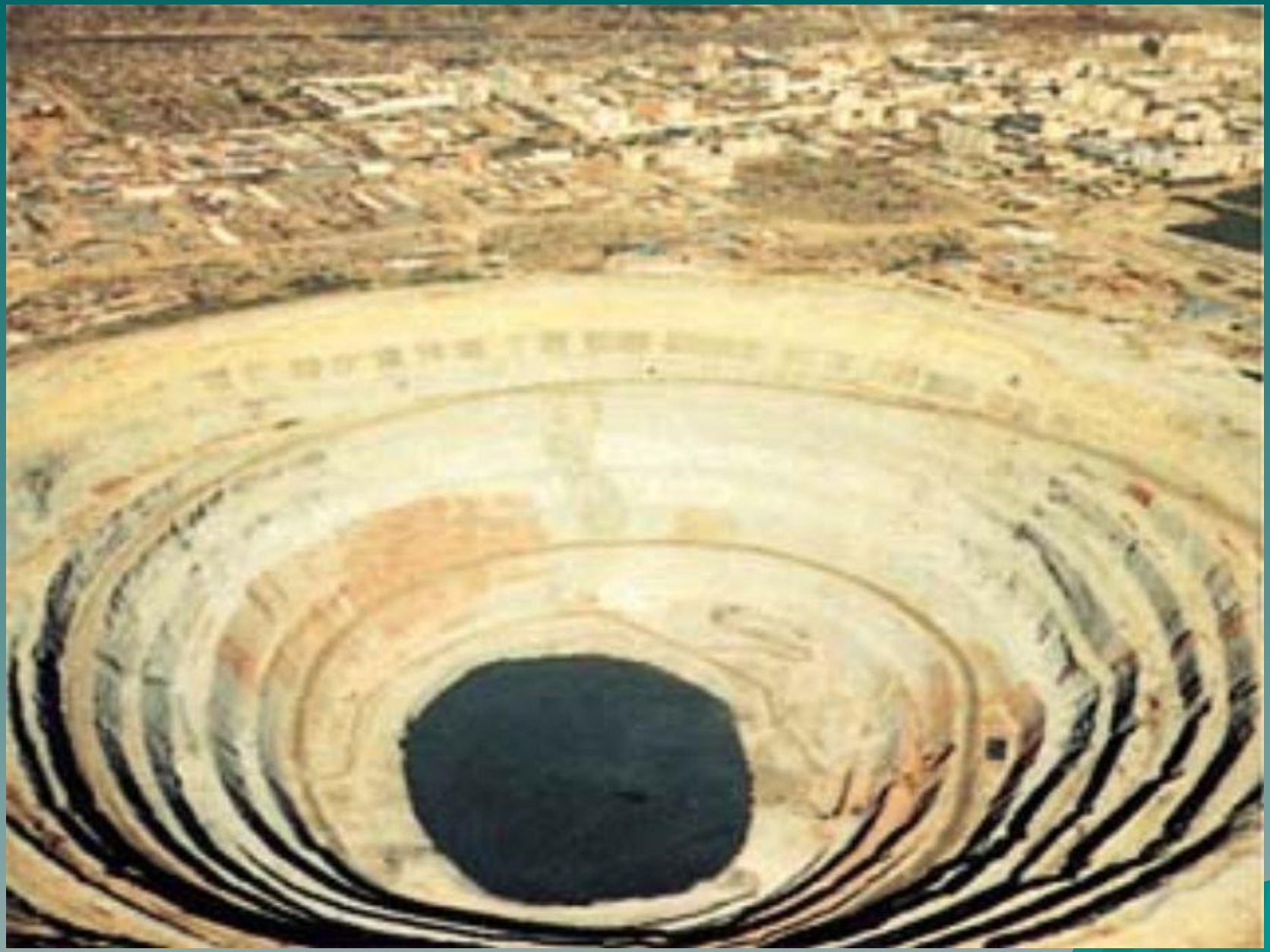

Карьер для добычи алмазов

Что нам понадобится в пути?

карта Африки
атласы
контурные карты
карандаши
линейки

В добрый путь!

План работы:

1. величина
2. в каких полушариях расположен материк
3. какими океанами омывается (нанести на к/карты)
4. как расположен по отношению к другим материкам

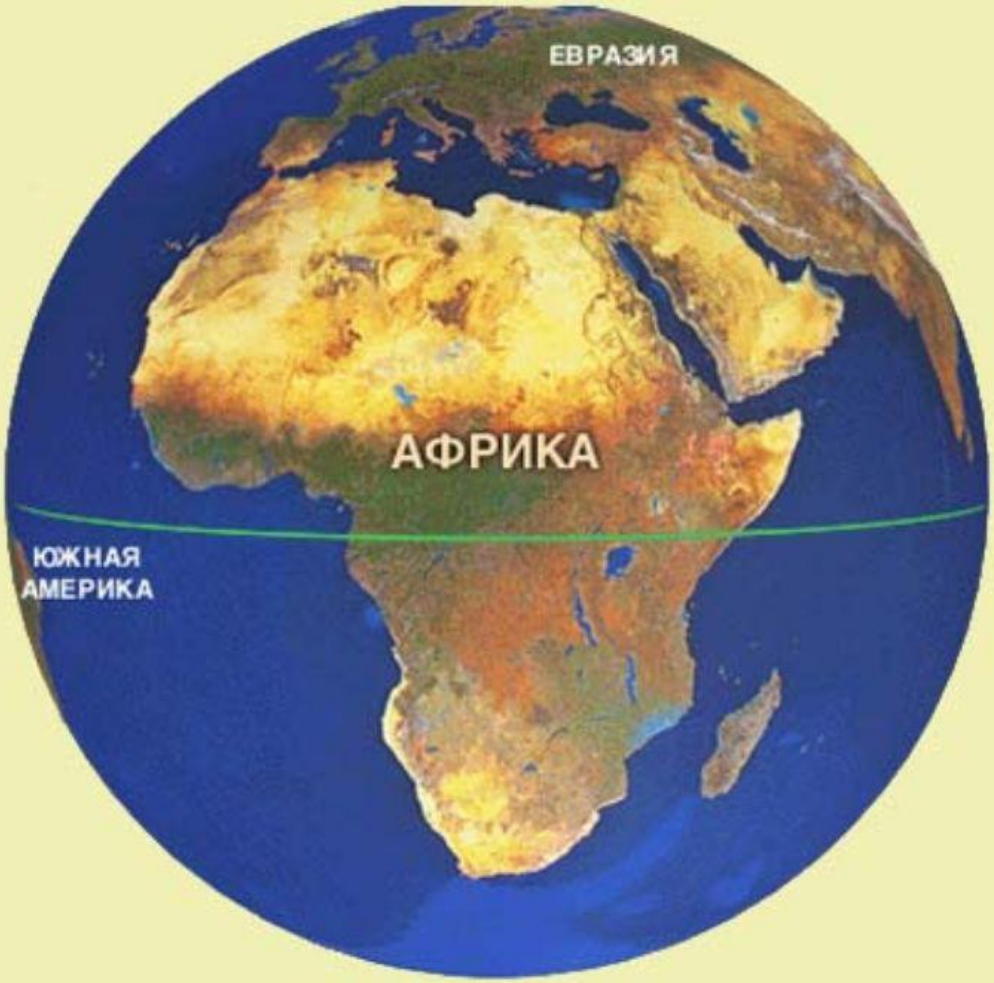

Африка на глобусе

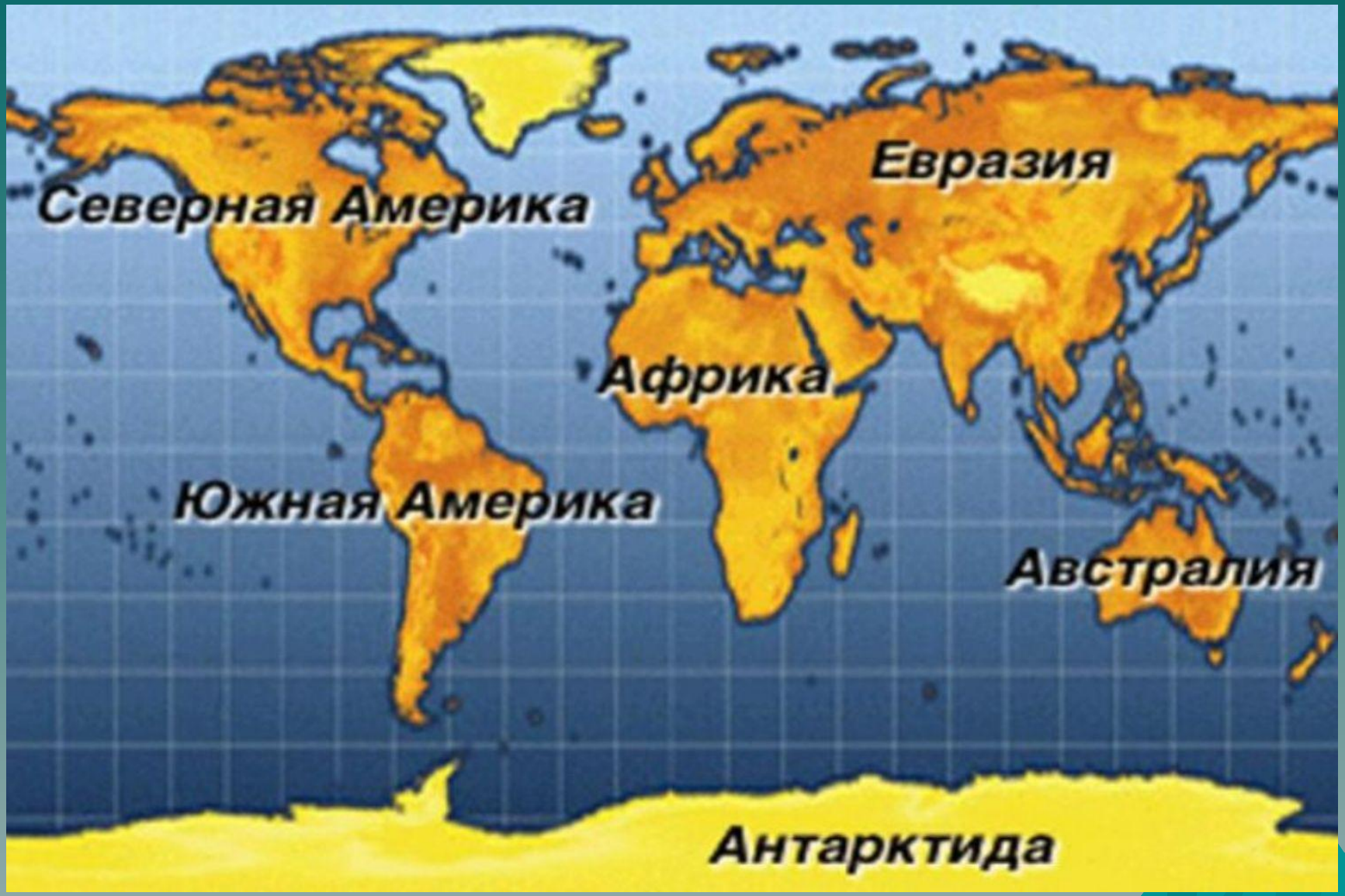

Африка на карте мира

Северная – 37с.ш. 10в.д.
Южная – 35ю.ш. 20в.д.
Западная – 15с.ш. 17з.д.
Восточная – 11с.ш. 51в.д.

А теперь определим расстояние с→ю, з→в

1° по меридиану **– 111**км

1° по параллели **– 109.6** км

Направление	Расстояние	
	В градусах	В километрах
с→ю	72^0	7992
з→в	68^0	7453

Исследователи Африки

Имя и фамилия	Время исследования	Место исследования	Выводы

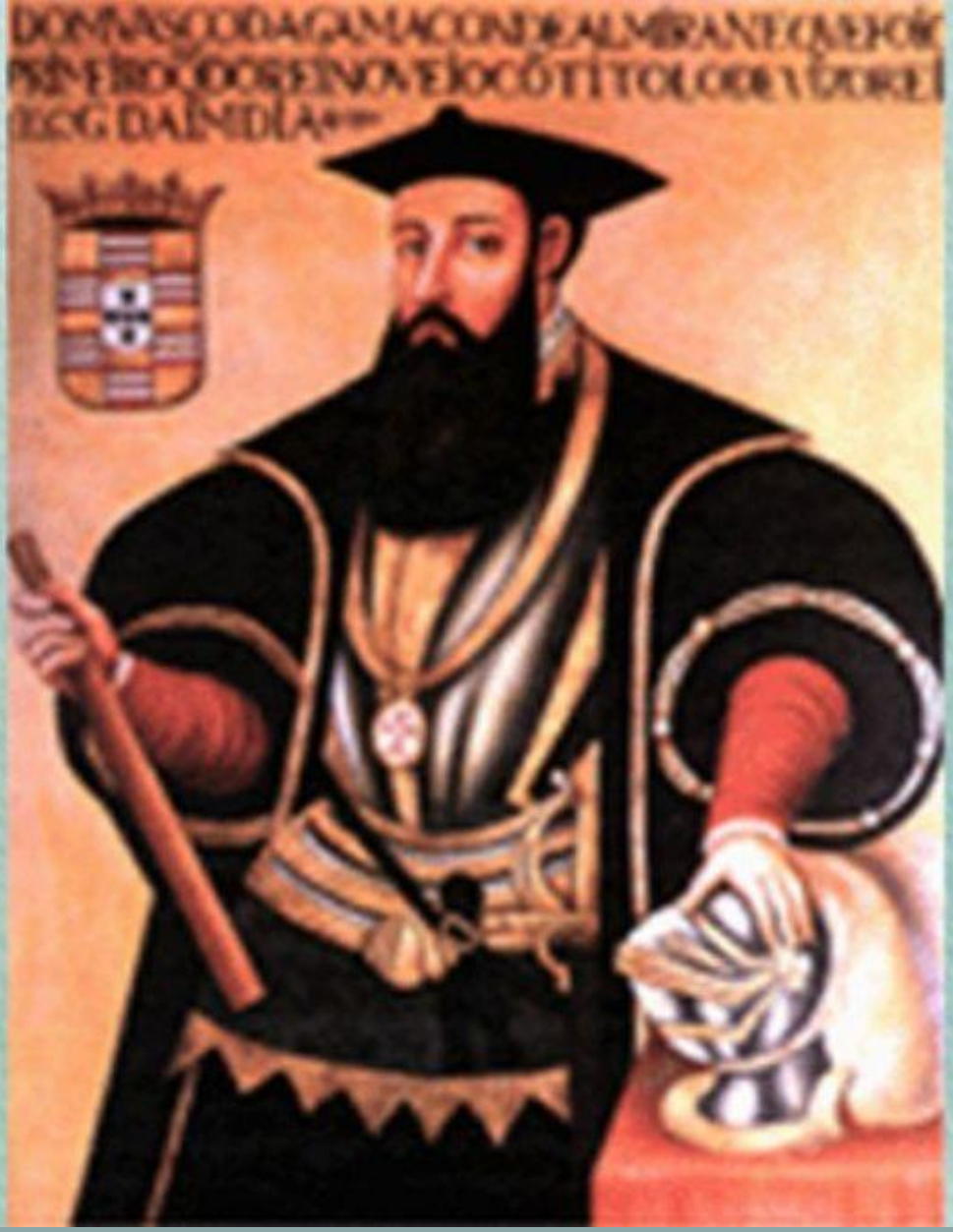

Васко де Гама

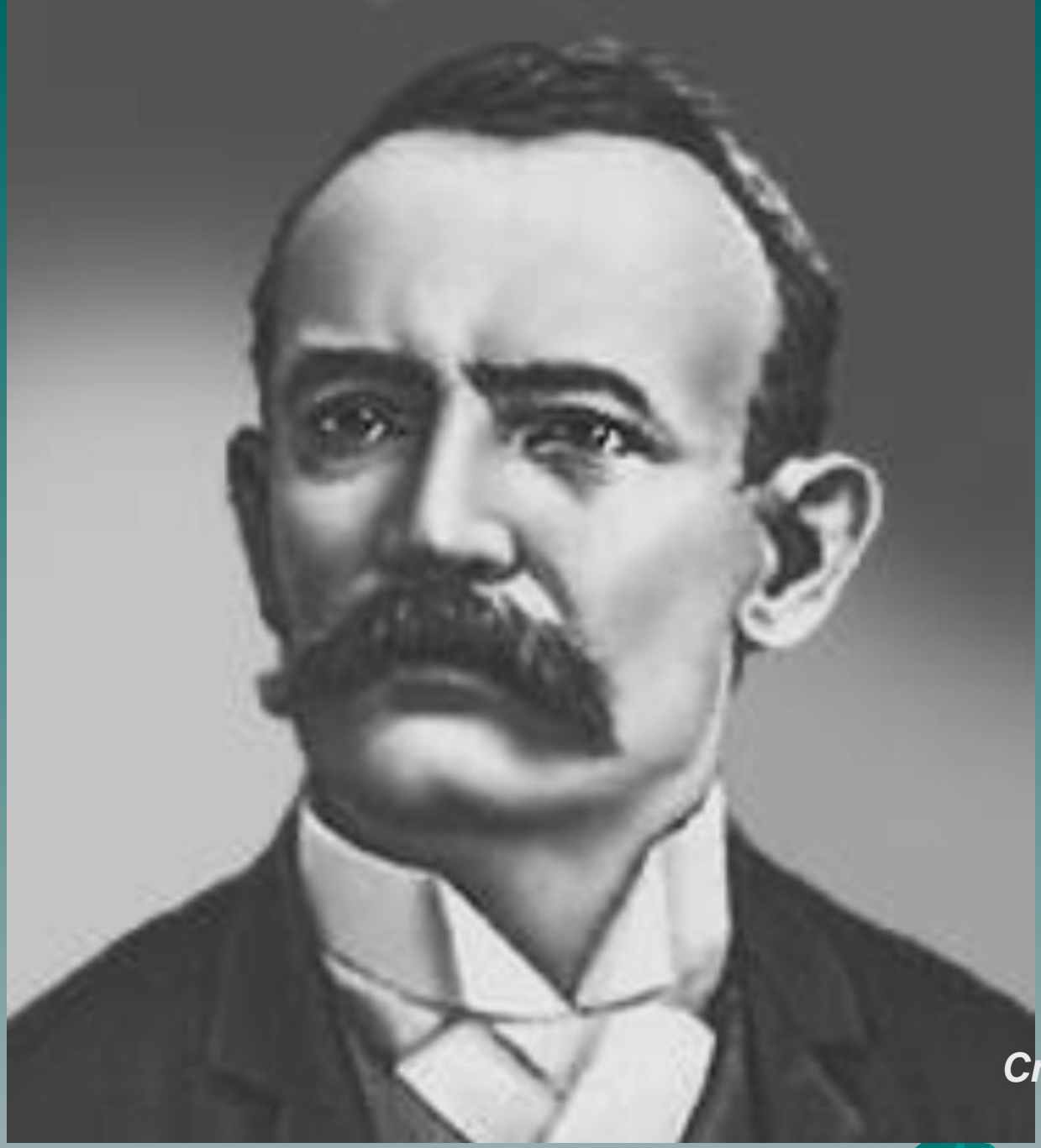

Стенли

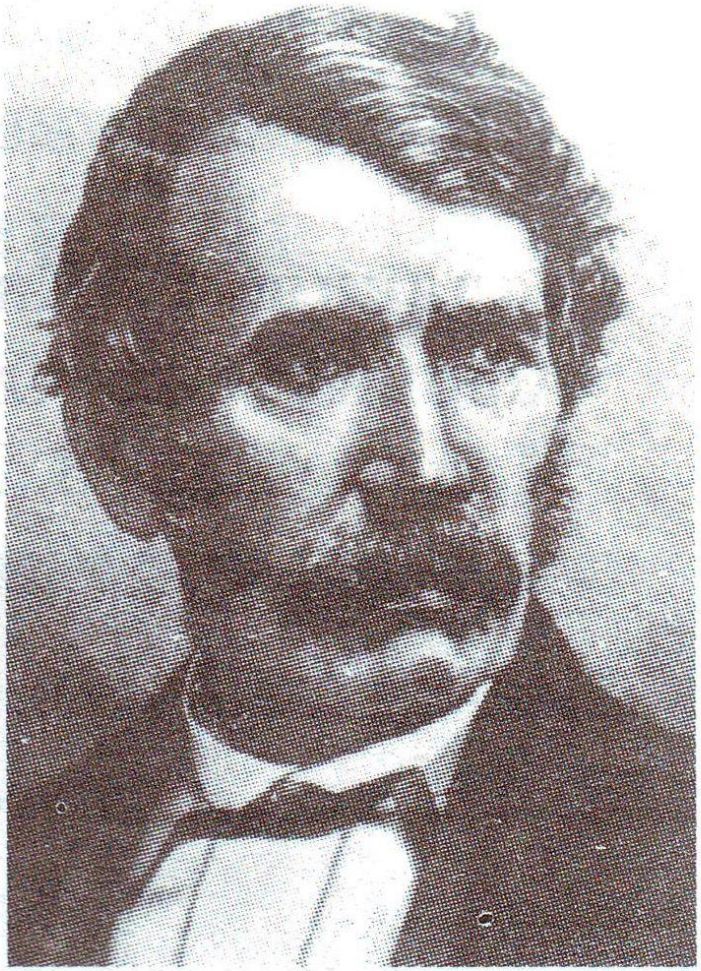

Давид Ливингстон
(1813—1873)

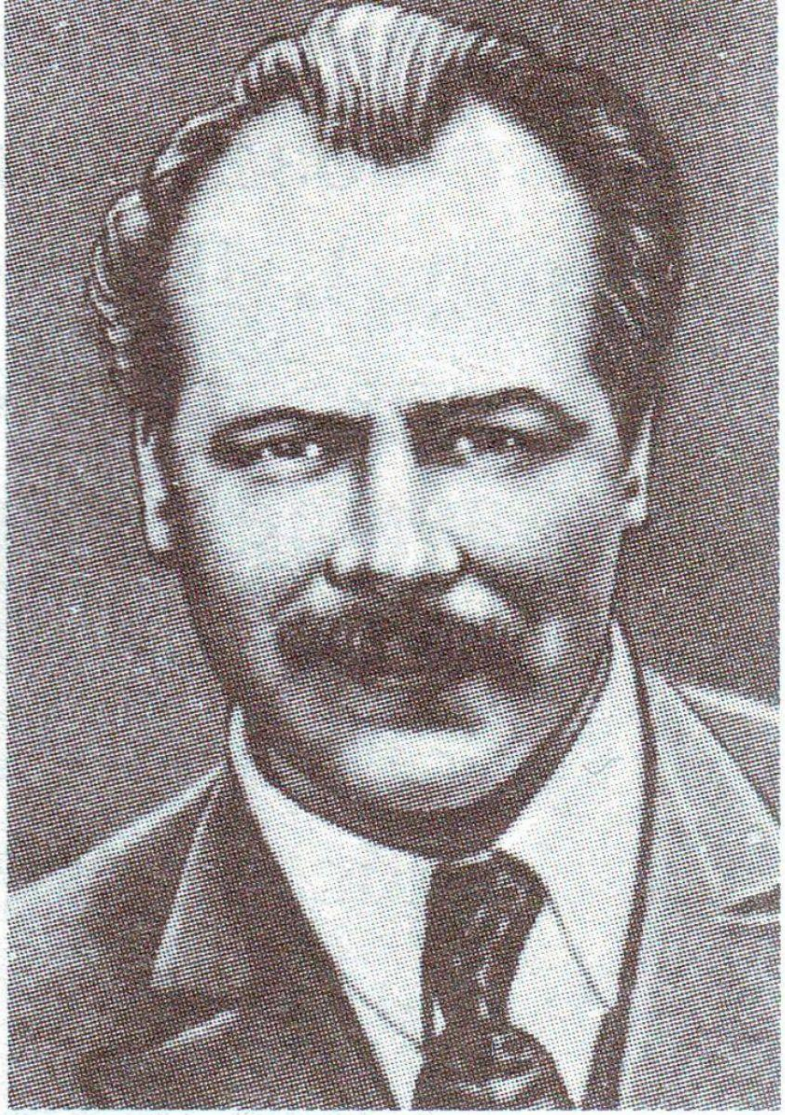

Н. И. Вавилов
(1887—1943)

Спасибо за внимание.