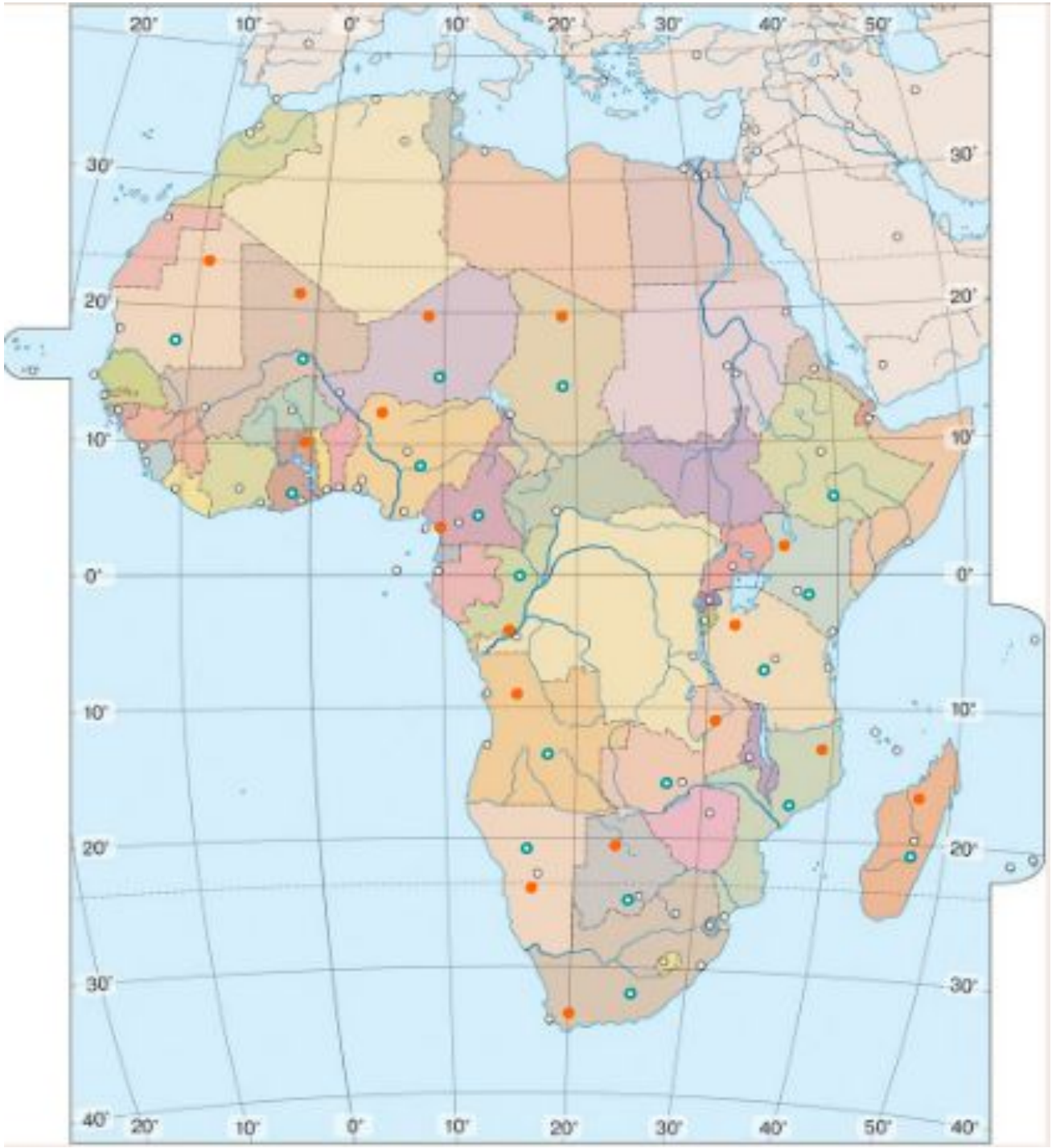
20°
10°
0°
10°
20°
30°
40°
50°
30°
20°
10°
0°
10°
20°
30°
40°

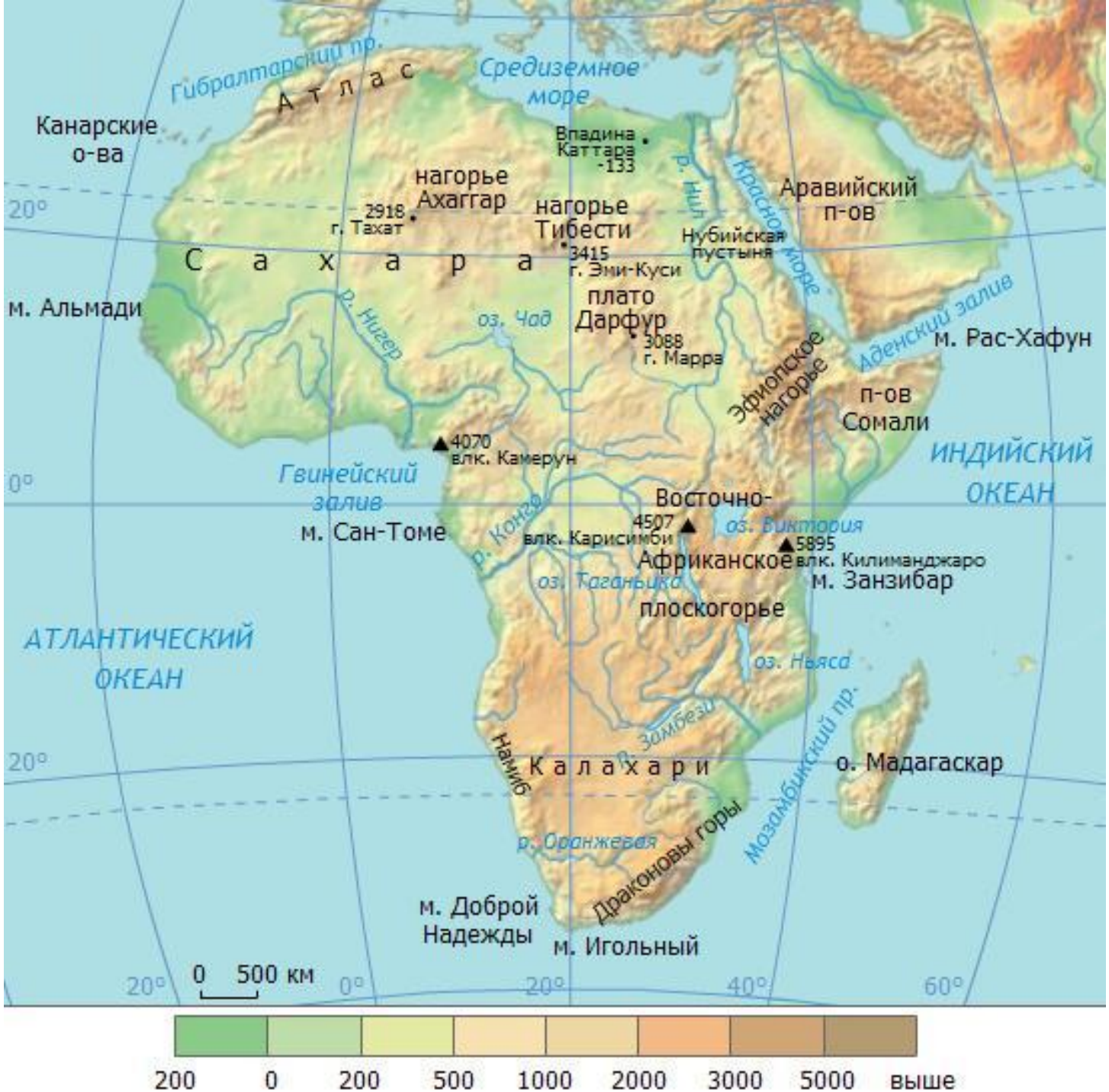
Гибралтарский пр.
Атлас
Средиземное море
Канарские о-ва
Впадина Каттара -133
нагорье Ахаггар
2918 г. Тахат
нагорье Тибести
3415 г. Эми-Куси
р. Нил
Красное море
Аравийский п-ов
Нубийская пустыня
Сахара
м. Альмади
р. Нигер
оз. Чад
плато Дарфур
3088 г. Марра
Аденский залив
м. Рас-Хафун
Эфиопское нагорье
п-ов Сомали
4070 влк. Камерун
Гвинейский залив
м. Сан-Томе
ИНДИЙСКИЙ ОКЕАН
Восточно-Африканское плоскогорье
4507 влк. Карисимби
оз. Виктория
5895 влк. Килиманджаро
м. Занзибар
р. Конго
оз. Танганьика
АТЛАНТИЧЕСКИЙ ОКЕАН
оз. Ньяса
р. Замбези
Намиб
Калахари
о. Мадагаскар
Мозамбикский пр.
р. Оранжевая
Драконовы горы
м. Доброй Надежды
м. Игольный
0 500 км
20°
0°
20°
40°
60°
200 0 200 500 1000 2000 3000 5000 выше

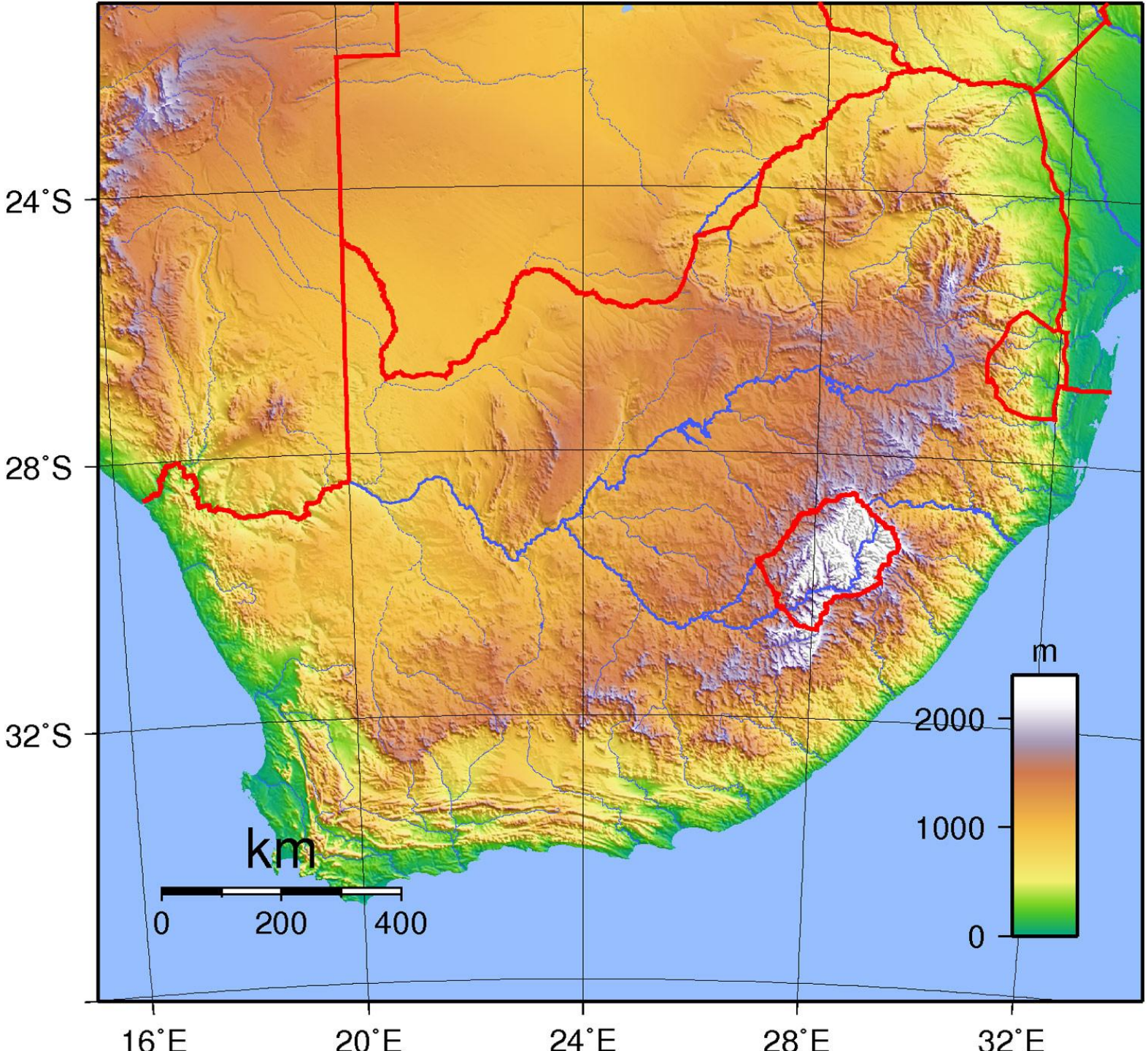
24˚S
28˚S
32˚S
16˚E
20˚E
24˚E
28˚E
32˚E
km
0
200
400
m
2000
1000
0

Географическое положение, история открытия, рельеф и полезные ископаемые Австралии.

Сравнение географического положения Австралии и Африки

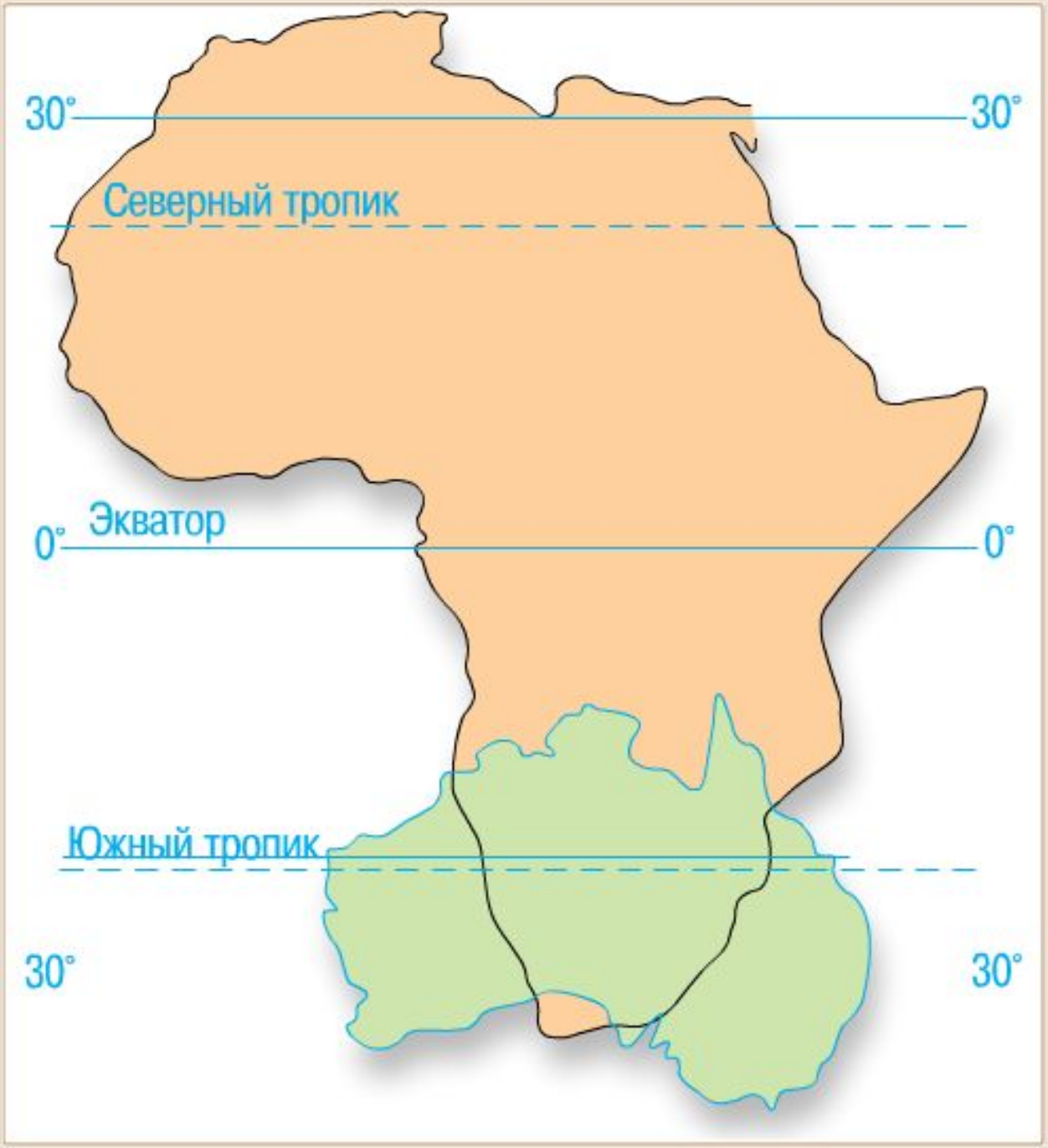

Удалённость Австралии от других регионов мира

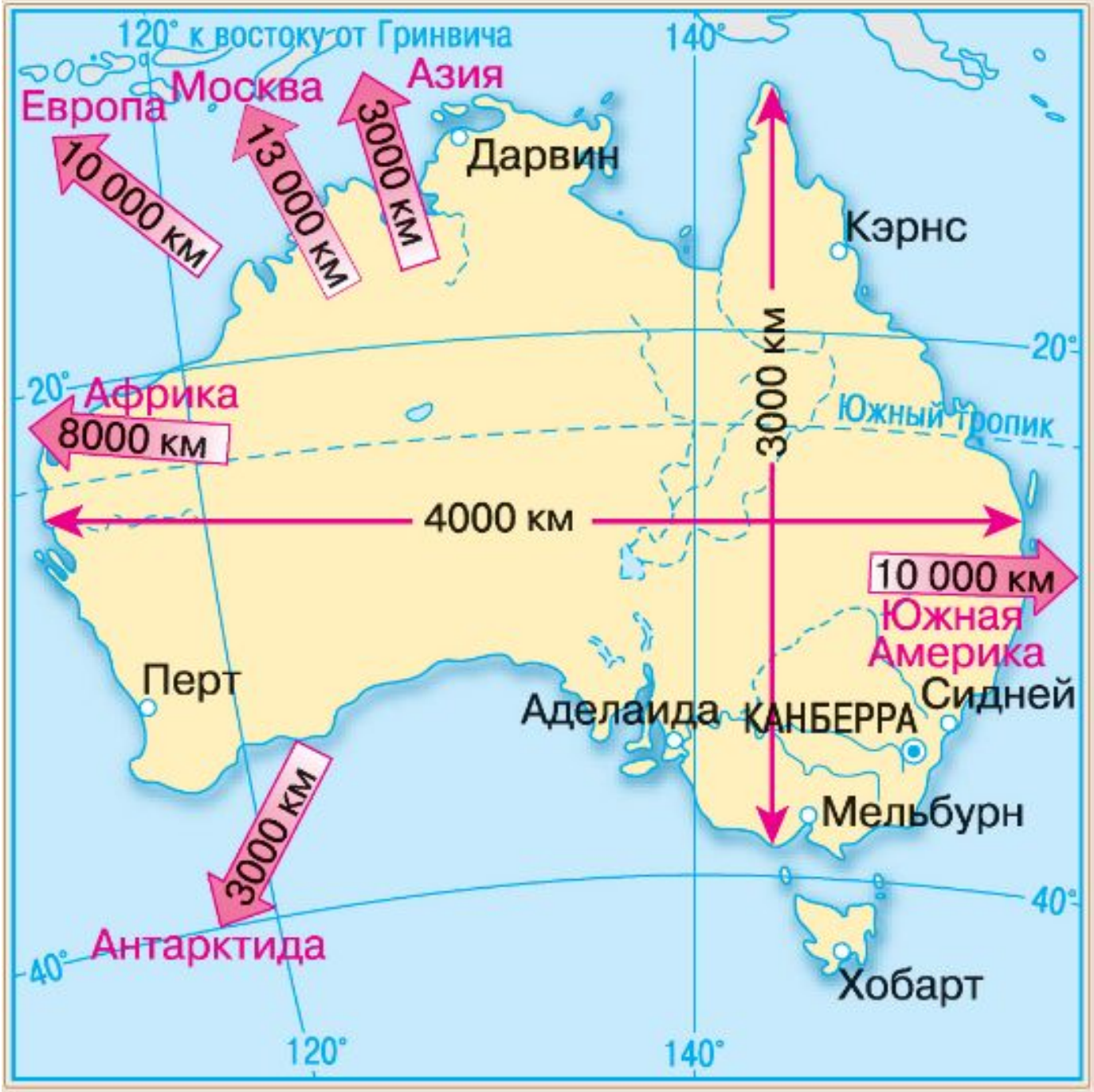

Физическая карта Австралии

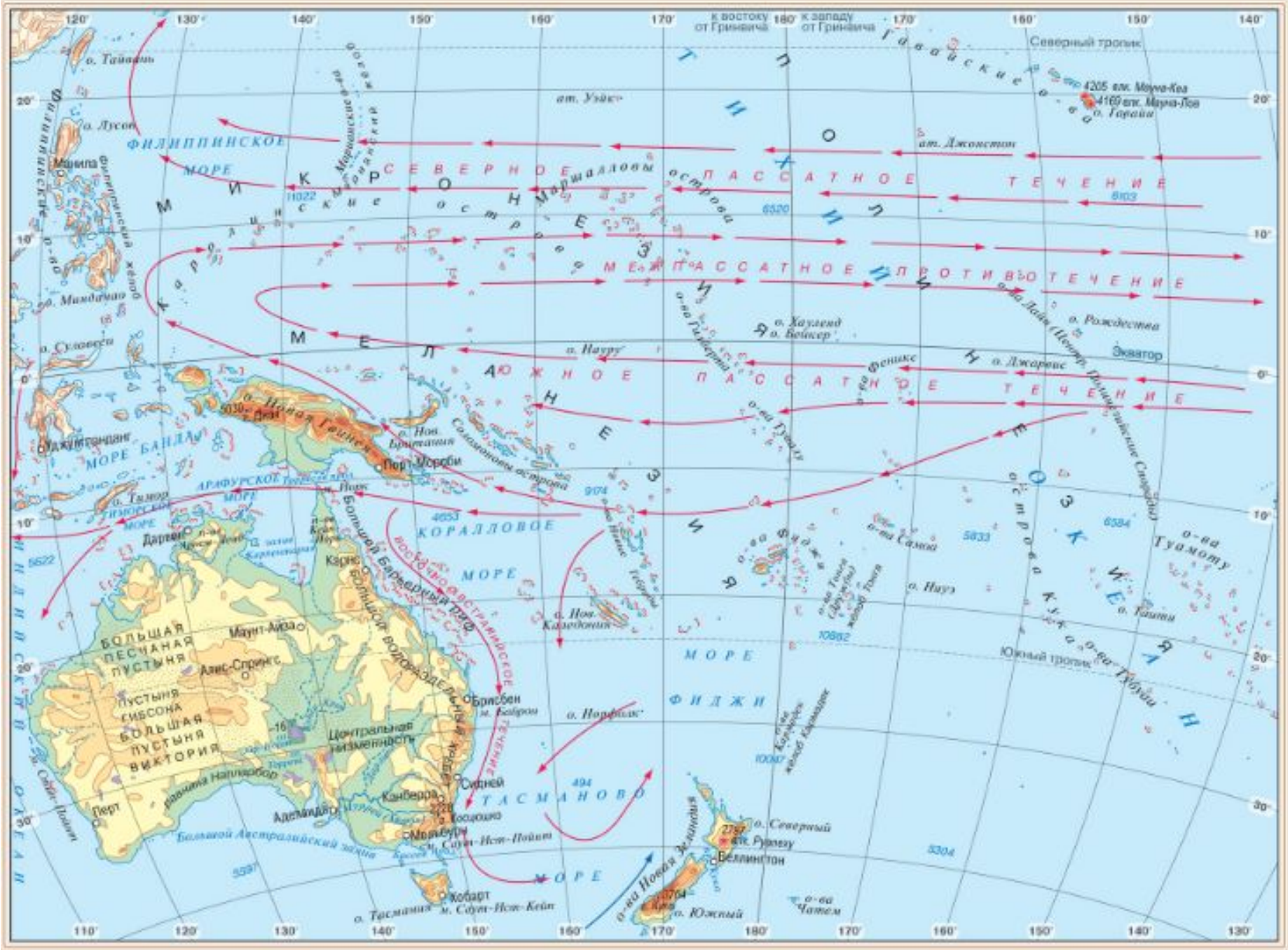
к востоку от Гринвича
к западу от Гринвича
Северный тропик
Экватор
Южный тропик
Гавайские о-ва
4205 влк. Мауна-Кеа
4169 влк. Мауна-Лоа
о. Гавайи
ат. Джонстон
ат. Уэйк
о. Тайвань
о. Лусон
Манила
о. Минданао
о. Суматра
ФИЛИППИНСКОЕ МОРЕ
Марианские о-ва
Марианский жёлоб
Филиппинский жёлоб
Маршалловы острова
Каролинские о-ва
Соломоновы острова
о. Рождества
о. Джарвис
о. Хауленд
о. Бейкер
о. Науру
о-ва Гилберта
о-ва Феникс
о-ва Тонга
о-ва Самоа
о-ва Туамоту
о. Таити
о. Нов. Каледония
о. Нов. Британия
о. Нов. Ирландия
Новая Гвинея
Порт-Морсби
Дили
Тимор
Дарвин
Кэрнс
Большой Барьерный риф
Большая песчаная пустыня
Алис-Спрингс
Пустыня Гибсона
Большая пустыня Виктория
Центральная низменность
Брисбен
Сидней
Канберра
Мельбурн
Мт. Сент-Исс-Пойнт
Адиладе
Перт
Хобарт
м. Сент-Исс-Кейп
о. Тасмания
о. Норфолк
о. Лорд-Хоу
о. Новая Зеландия
о. Северный
о. Южный
Веллингтон
влк. Руапеху
о-ва Чатем
о-ва Кермадек
о-ва Тонга
о-ва Фиджи
МОРЕ БАНДА
АРАФУРСКОЕ МОРЕ
ТИМОРСКОЕ МОРЕ
КОРАЛЛОВОЕ МОРЕ
ТАСМАНОВО МОРЕ
ФИДЖИ
Большой Австралийский залив
Восточно-Австралийское течение
Тасманово течение
Большой Барьерный риф
Тихоокеанский пояс
Тихоокеанский океан
Индийский океан
Индонесийский пояс
Меланезия
Полинезия
Микронезия
СЕВЕРНОЕ ПАССАТНОЕ ТЕЧЕНИЕ
ЮЖНОЕ ПАССАТНОЕ ТЕЧЕНИЕ
ЭКВАТОРИАЛЬНОЕ ПРОТИВОТЕЧЕНИЕ
Течение Лабрадор
Течение Гольфстрим
Течение Перуанское
Течение Бенгальское
Течение Сомалийское
Течение Мозамбикское
Течение Бразильское
Течение Фолклендское
Течение Гвинейское
Течение Канарское
Течение Калифорнийское
Течение Курильское

- Откройте атласы на стр. 30 и определите:
- а) характер береговой линии,
- б) какими океанами омывается,
- в) крайние точки материка.
- **Береговая линия изрезана слабо, вдоль восточного побережья тянется Большой Барьерный риф.**
- Подпишите в контурных картах названия океанов, которые омывают берега Австралии и крайние точки континента.

Заполните таблицу

Имя исследователя	Время	Результаты исследования
Абель Тасман		

Маршруты важнейших путешествий

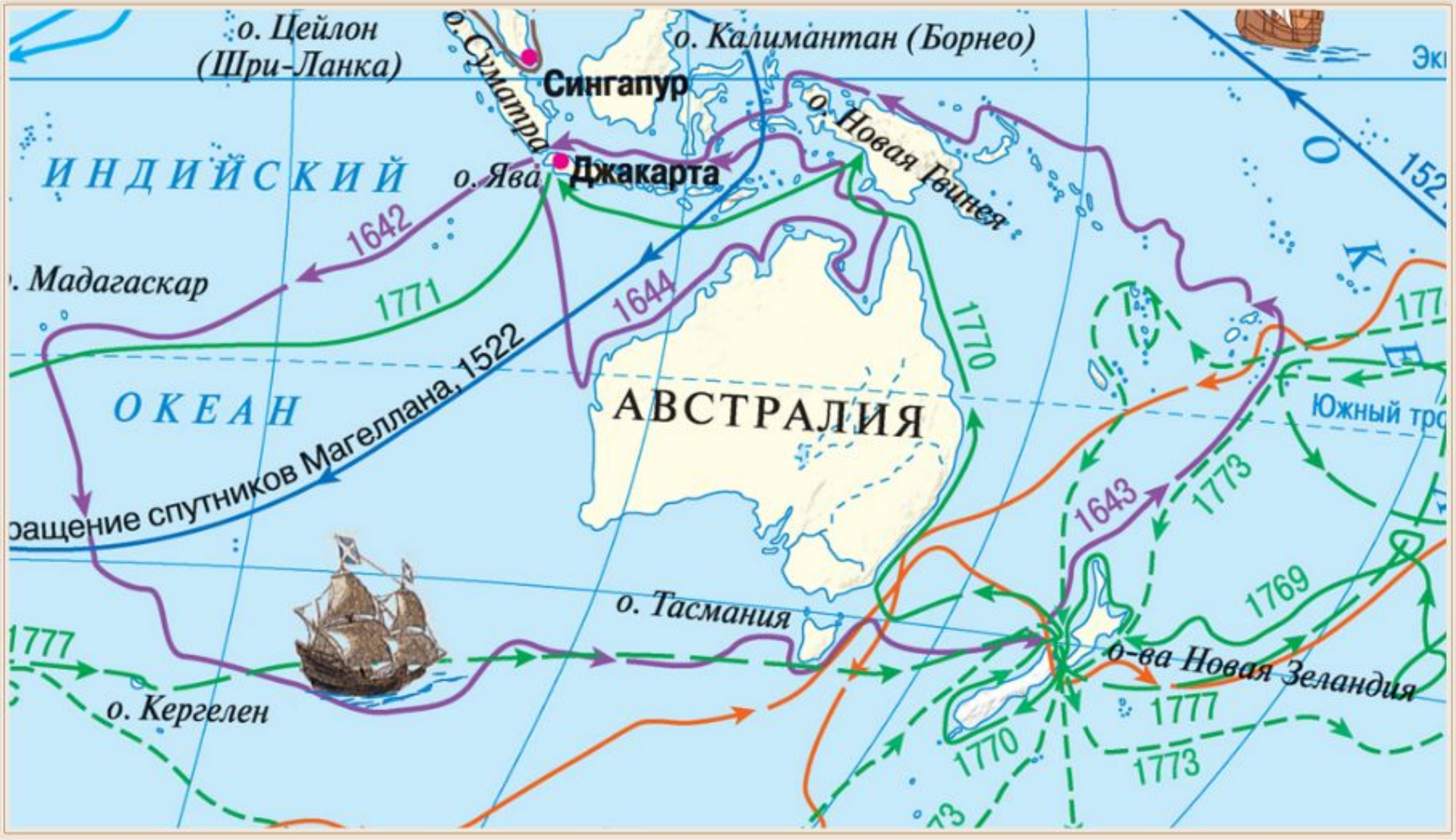

Британские каторжники в Австралии

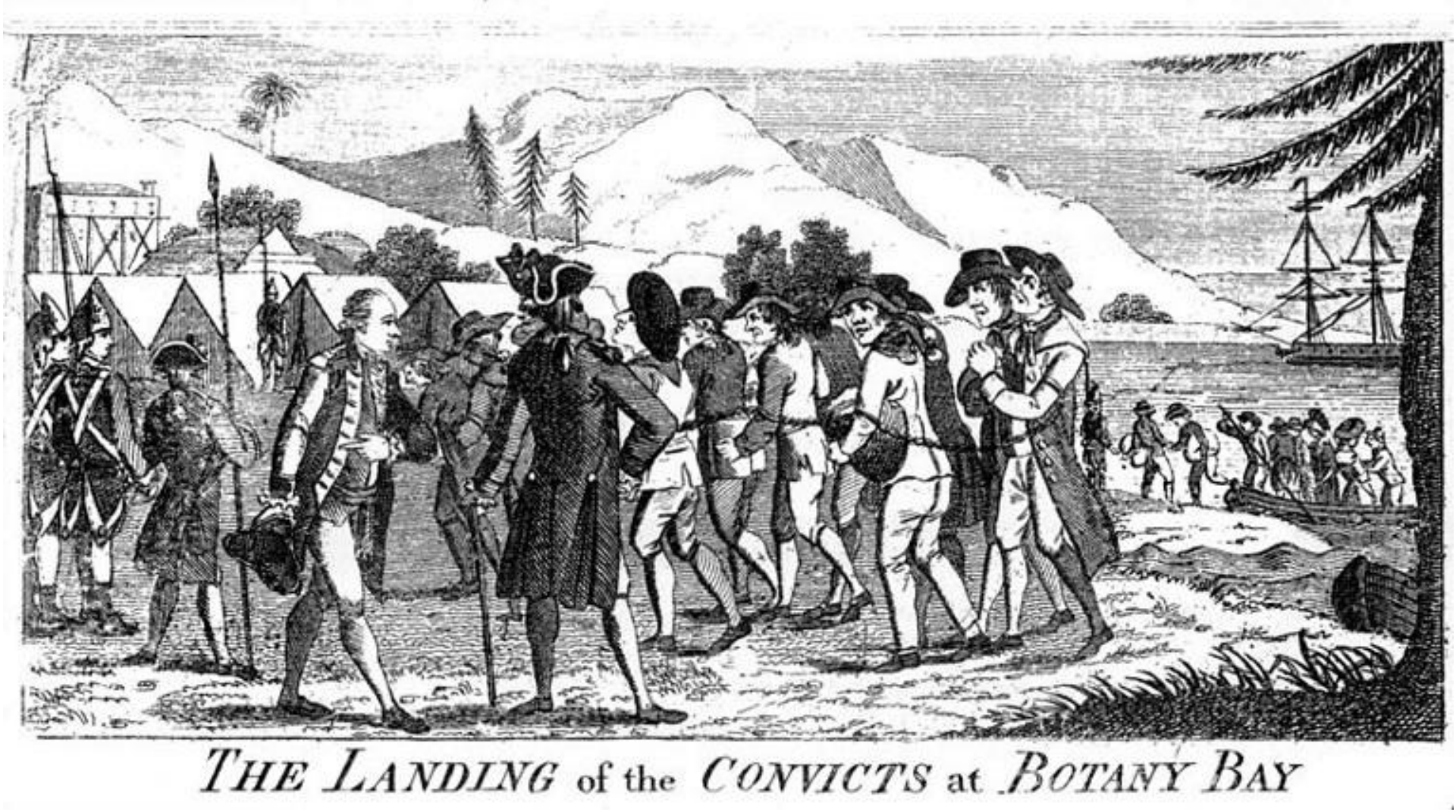

Британские переселенцы в Австралии

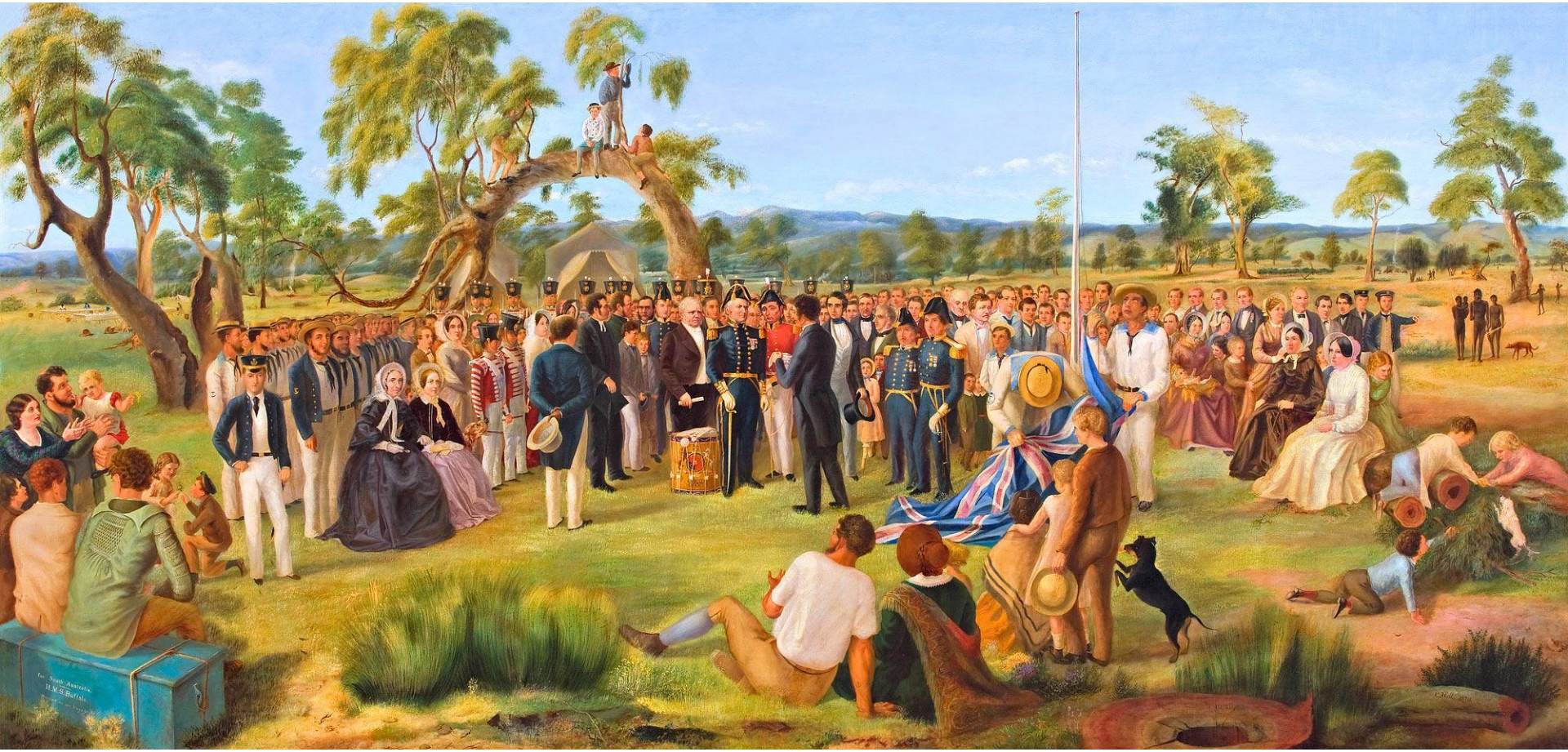

Заполните таблицу

Имя исследователя	Время	Результаты исследования
Абель Тасман	1642, 1644 гг.	Открыл Австралию. Исследовал северные, северо-западные и южные берега.
Джеймс Кук	Конец XVIII в.	Исследование восточного берега. Доказал, что Австралия – новый материк.
Британские каторжники	Начало XIX в.	Освоение восточного побережья.
Британские переселенцы	Конец XIX в.	Освоение всего материка.

Физическая карта Австралии

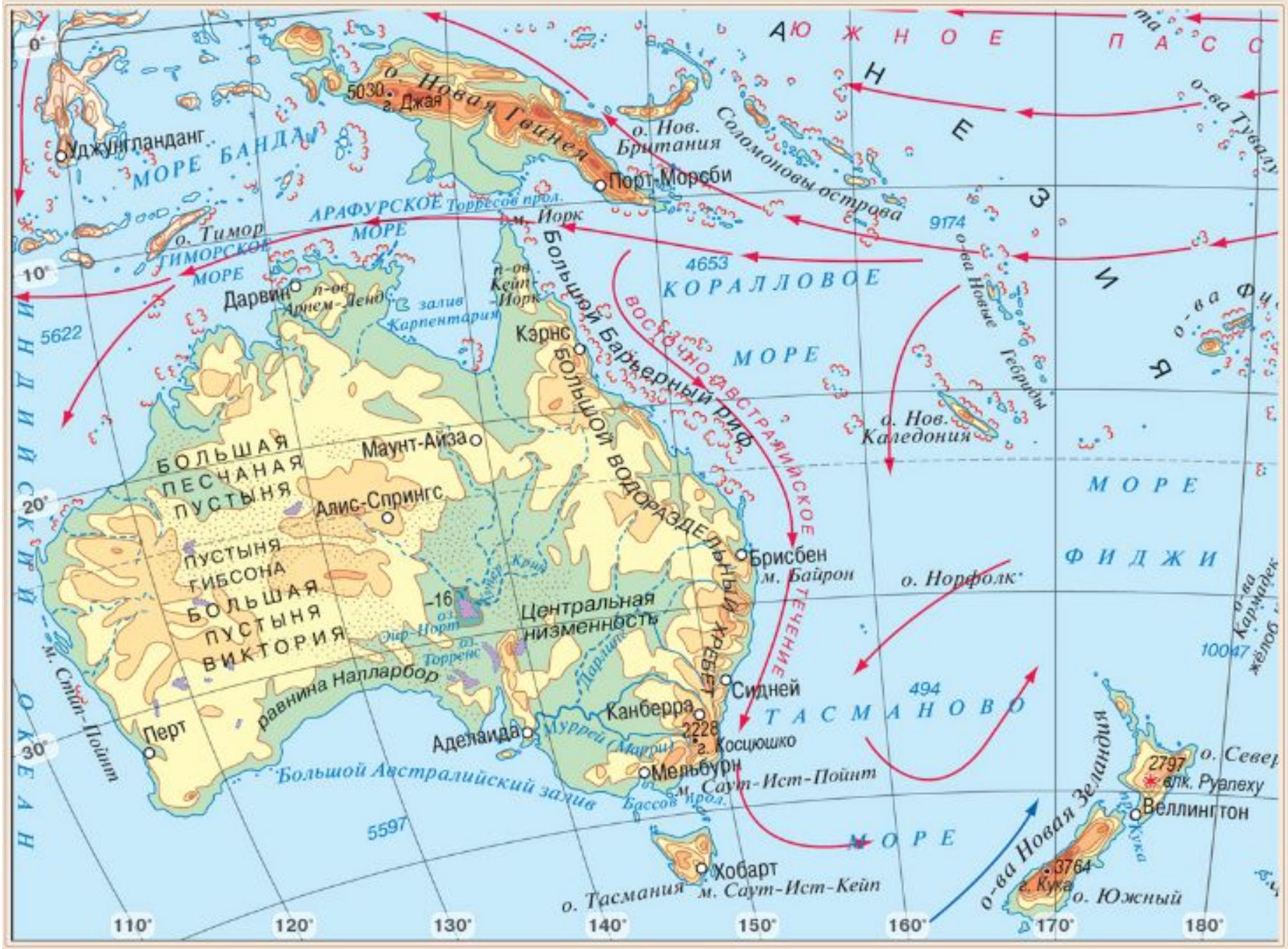

Большая Песчаная пустыня

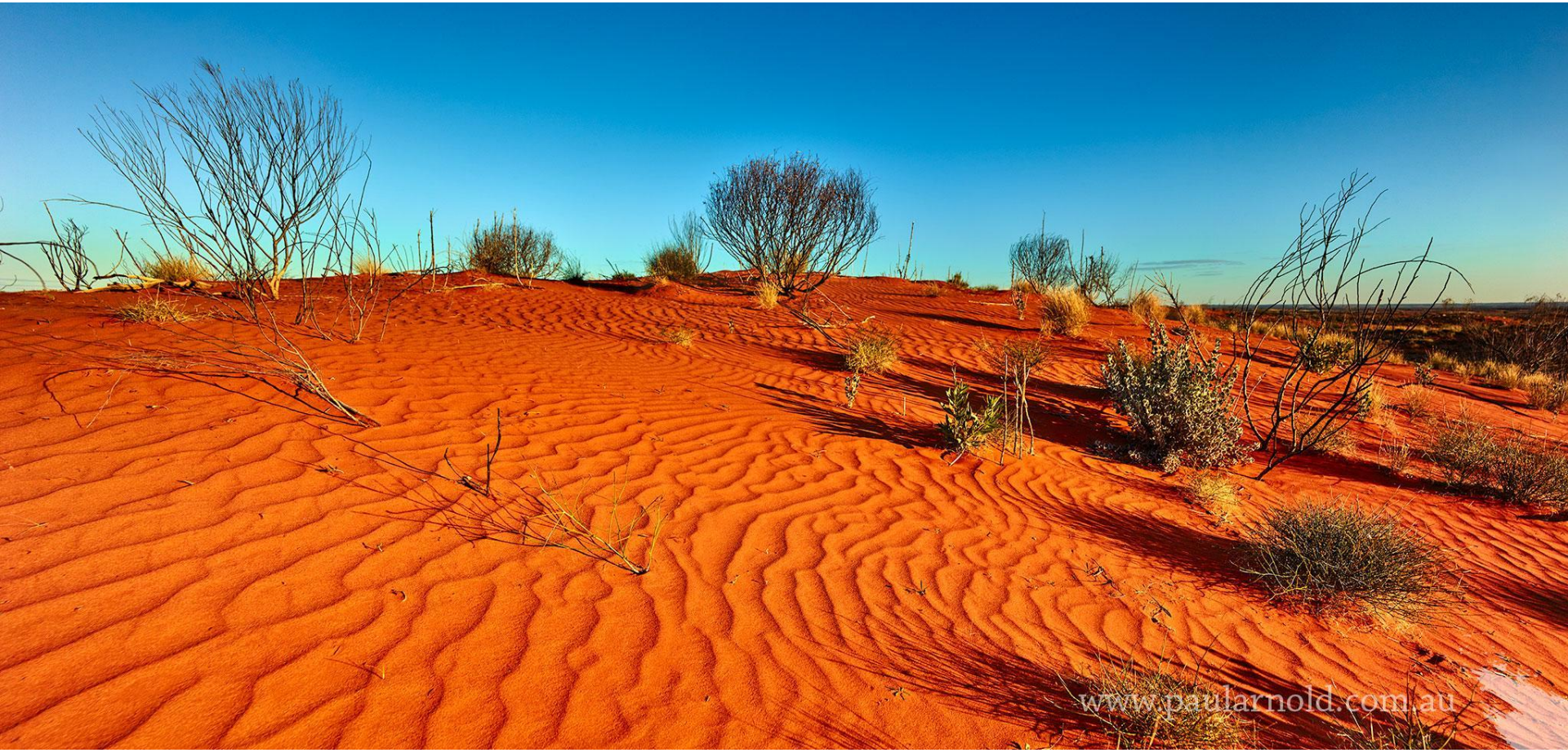

Пустыня Виктория

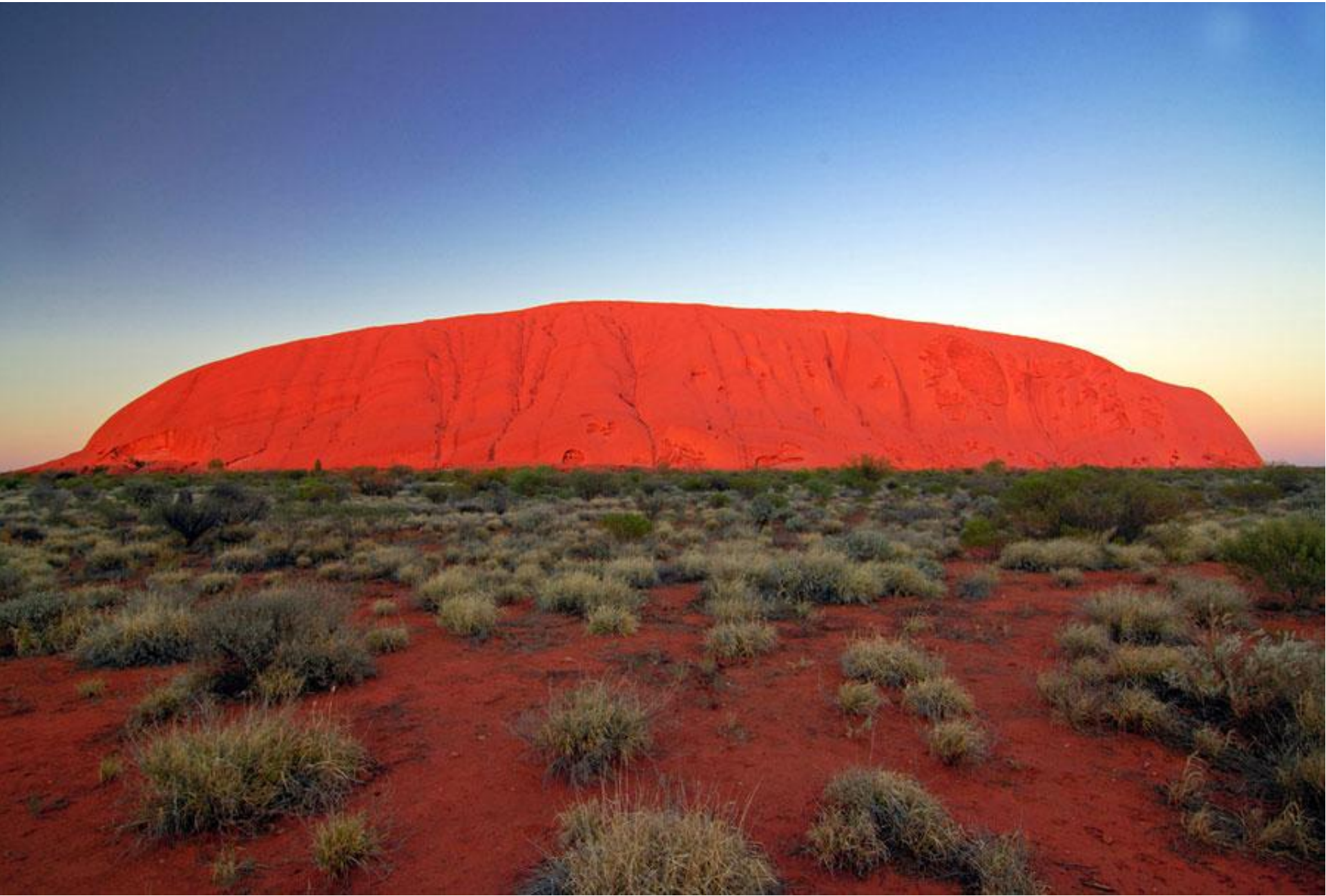

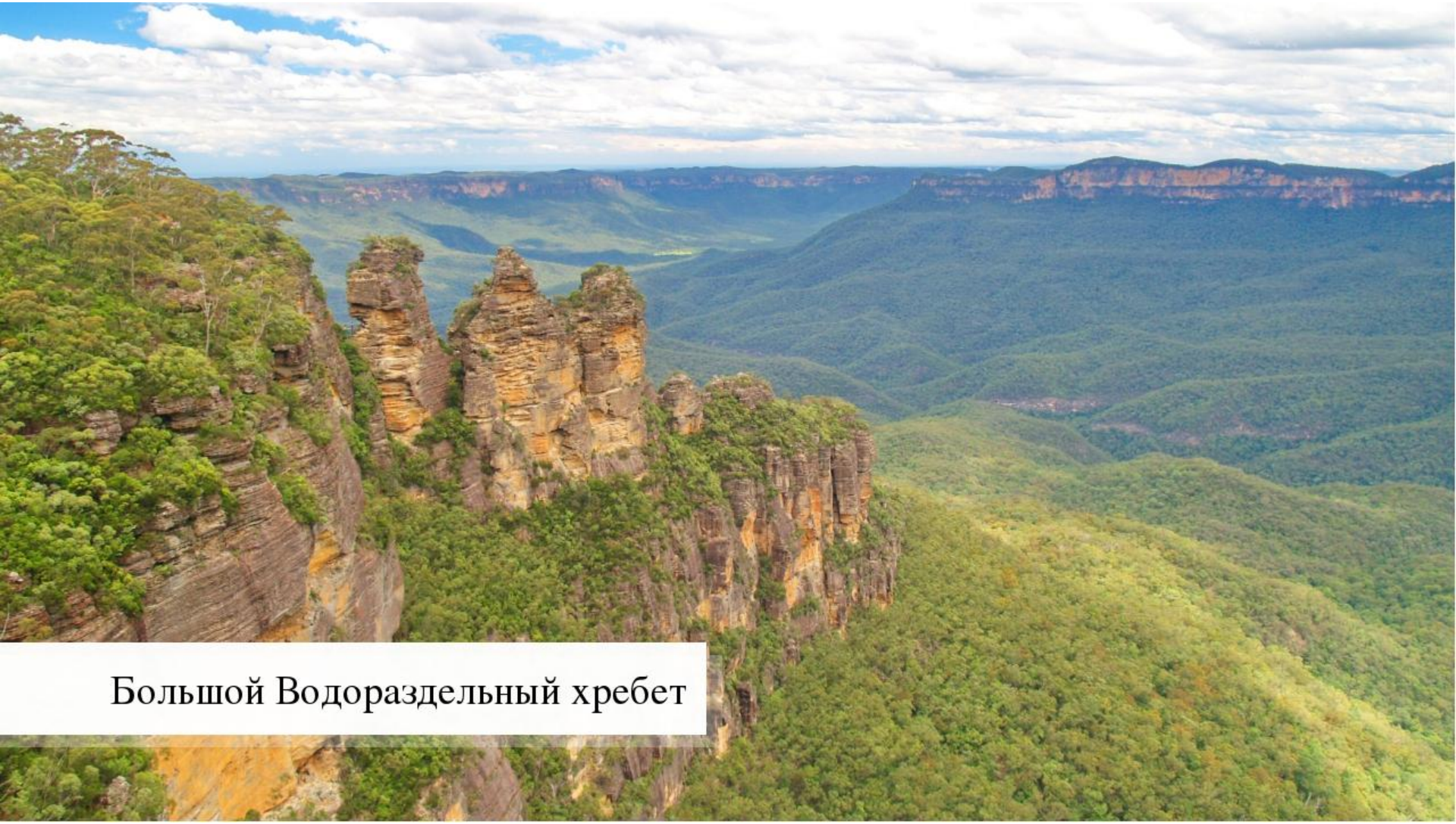
Большой Водораздельный хребет

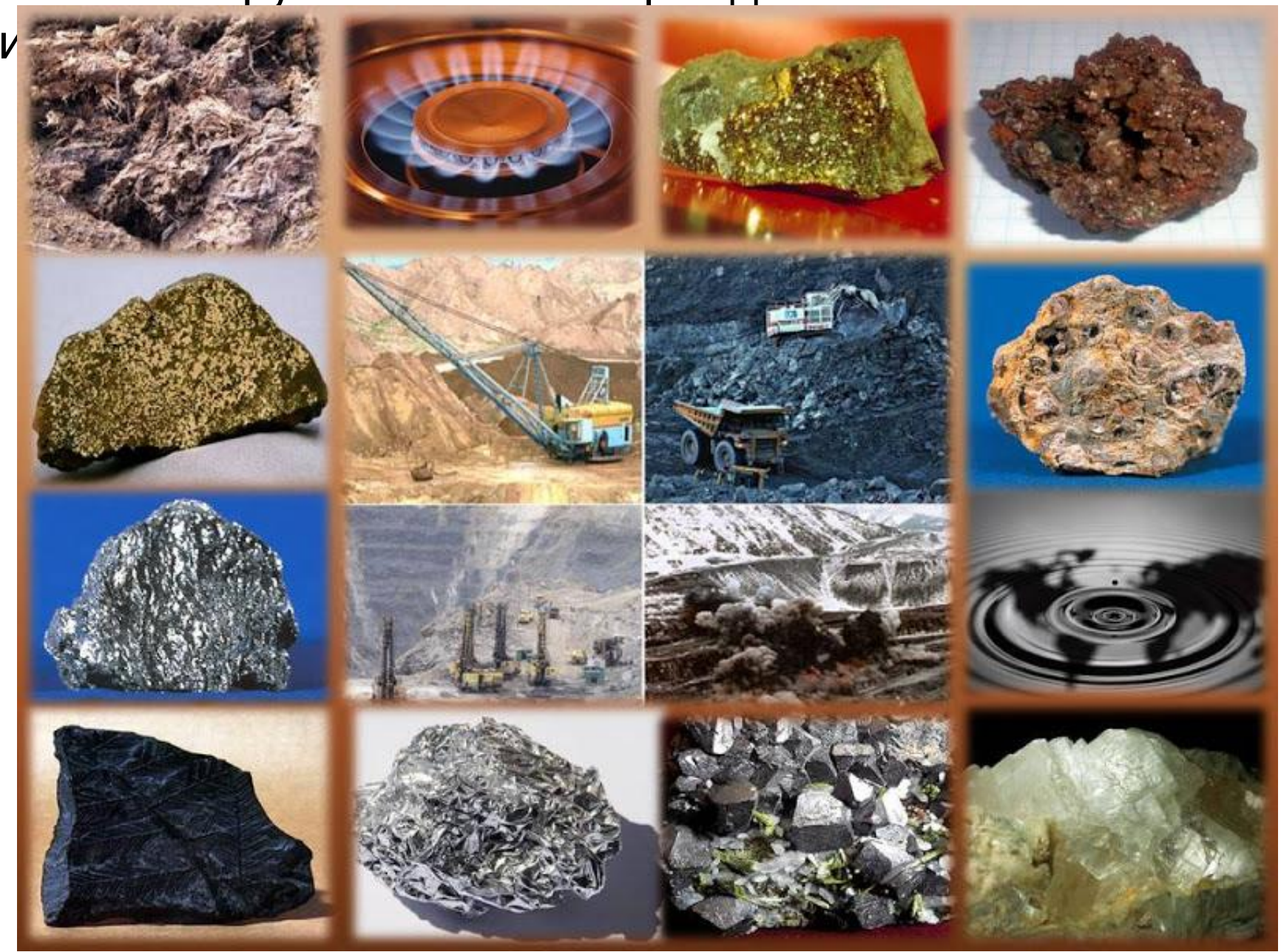

- Используя карты атласа на стр. 32 самостоятельно нанесите крупнейшие месторождения полезных и

Домашнее задание:

- Параграф 28, записи в тетради.