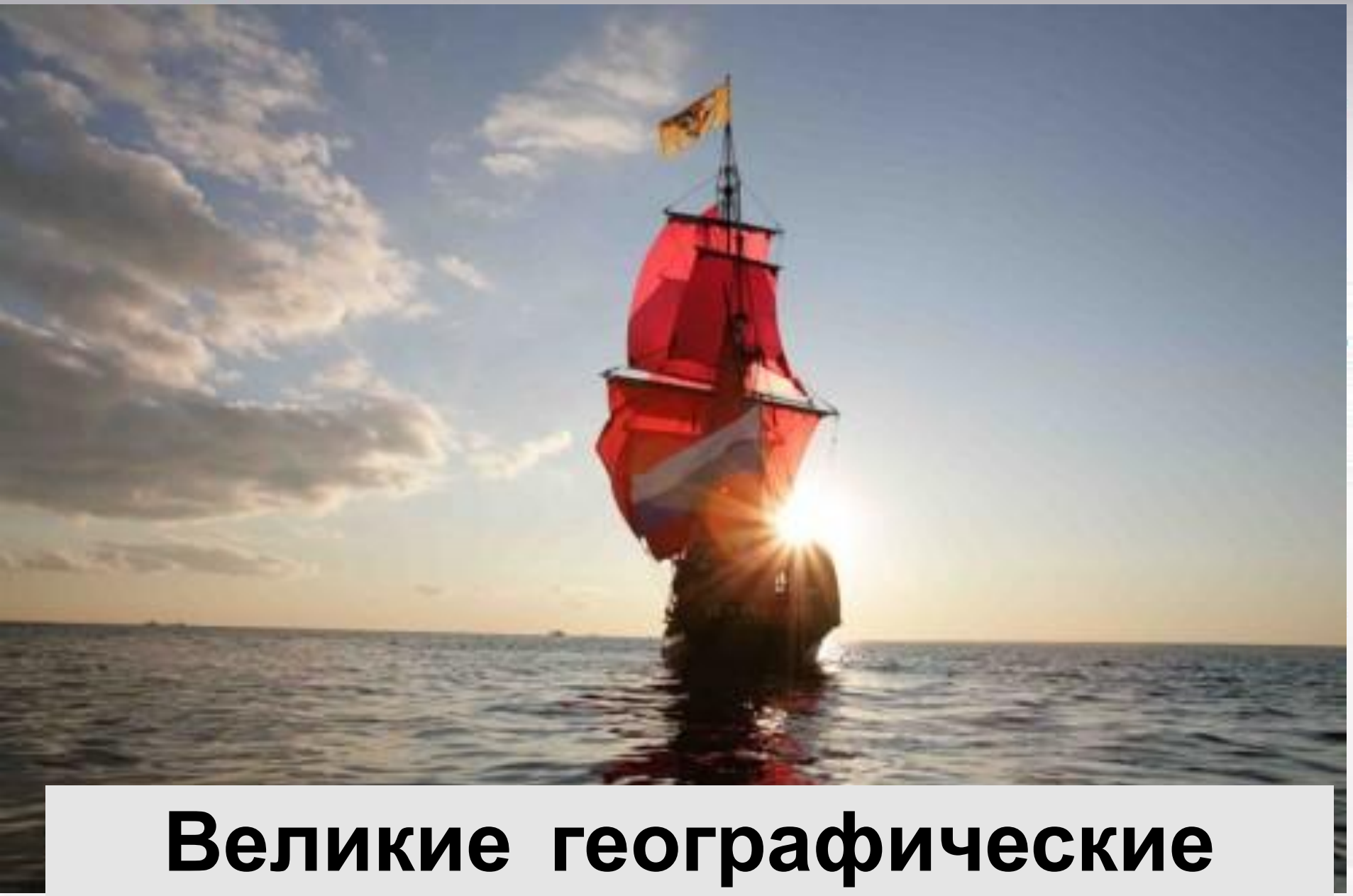

Великие географические открытия

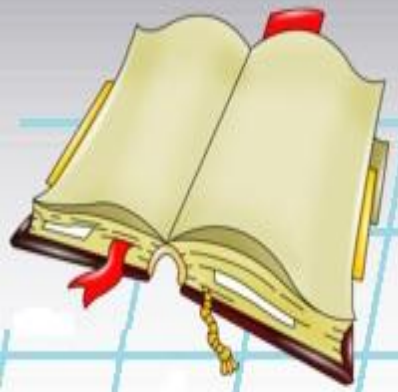

Вспомним!

- В каких странах география развивалась наиболее успешно в средние века?

основоположником?

Внимание!

Во

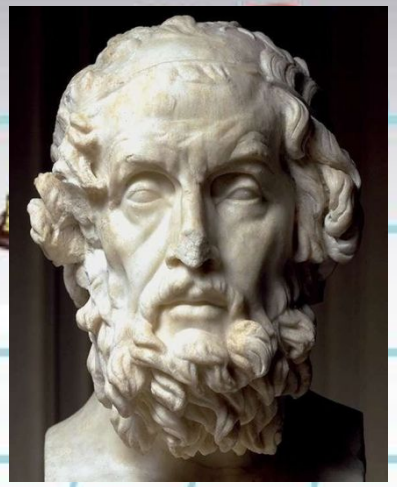

1

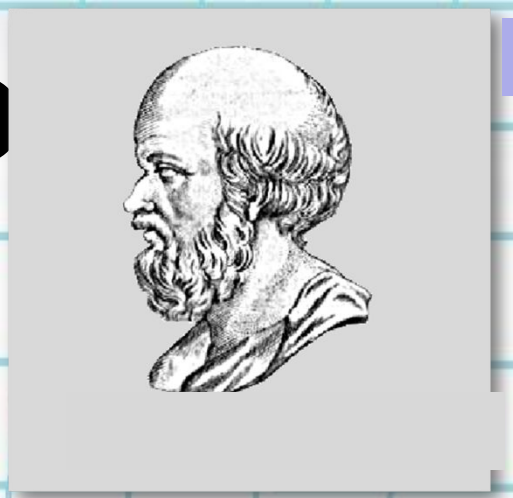

3

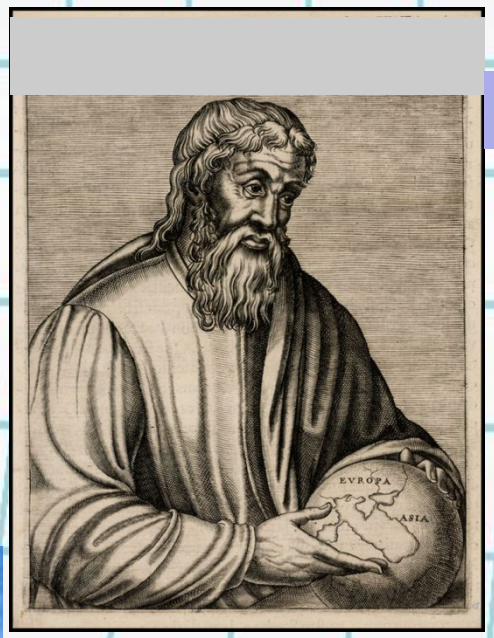

4

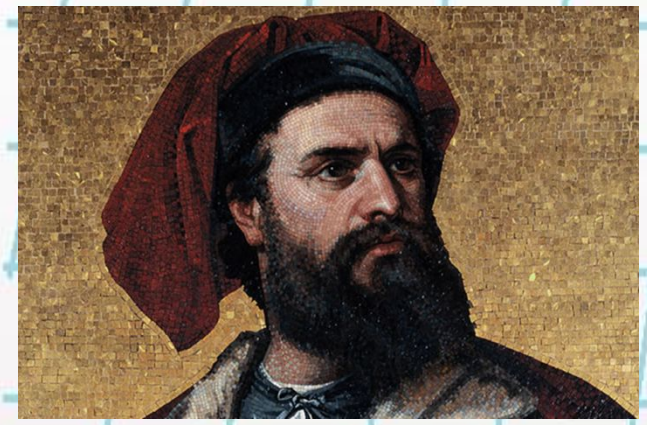

2

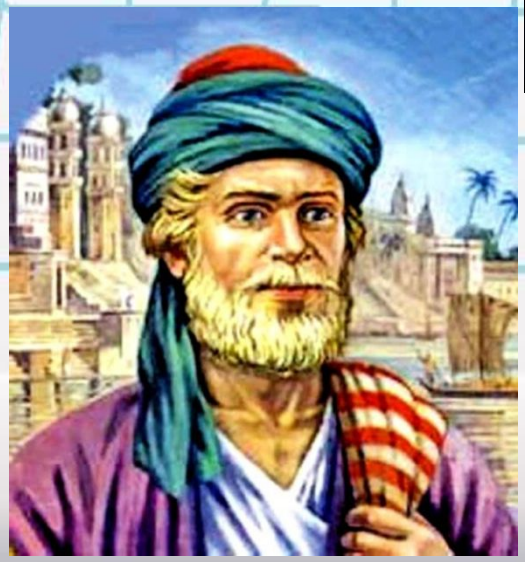

5

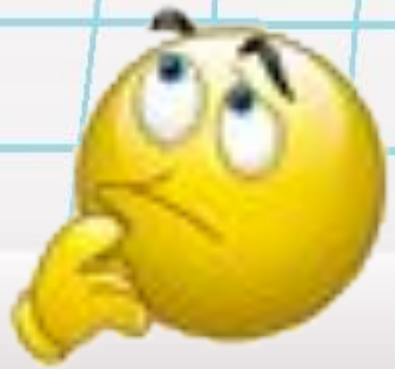

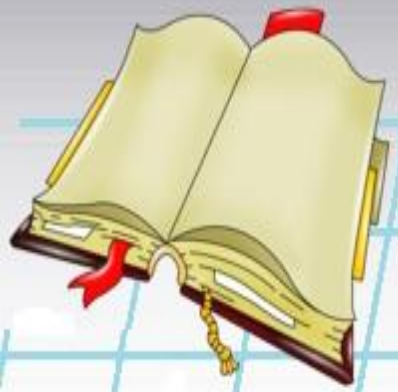

Сегодня на уроке вы узнаете:

- Какое время называют эпохой Великих географических открытий.
- Какие путешествия эпохи считают важнейшими.

Вели́кие географи́ческие откры́тия

— период в истории человечества, начавшийся в XV веке и продолжавшийся до XVII века, в ходе которого европейцы открывали новые земли и морские пути в поисках новых торговых партнеров и источников товаров, пользовавшихся большим спросом в Европе

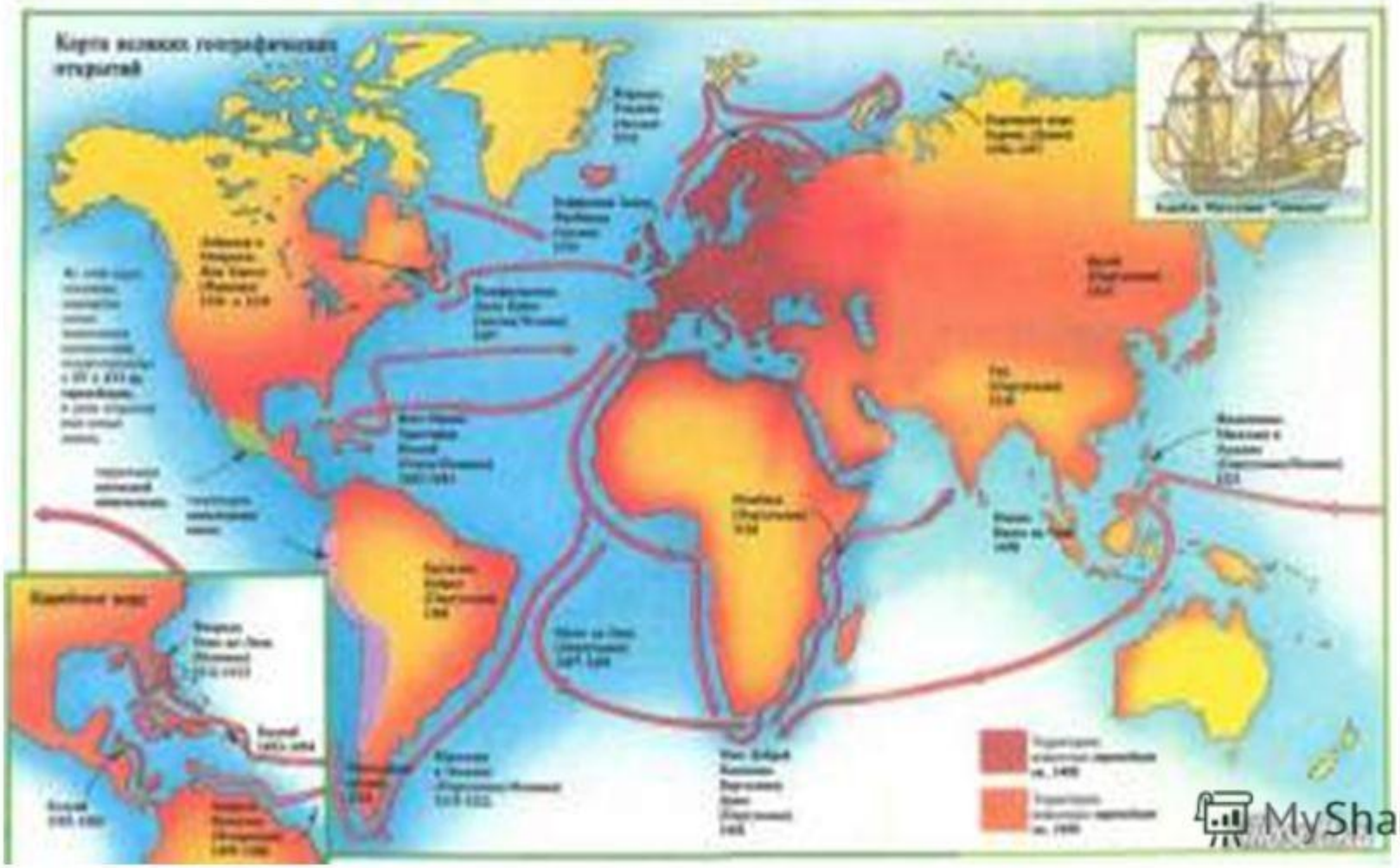

MyShared

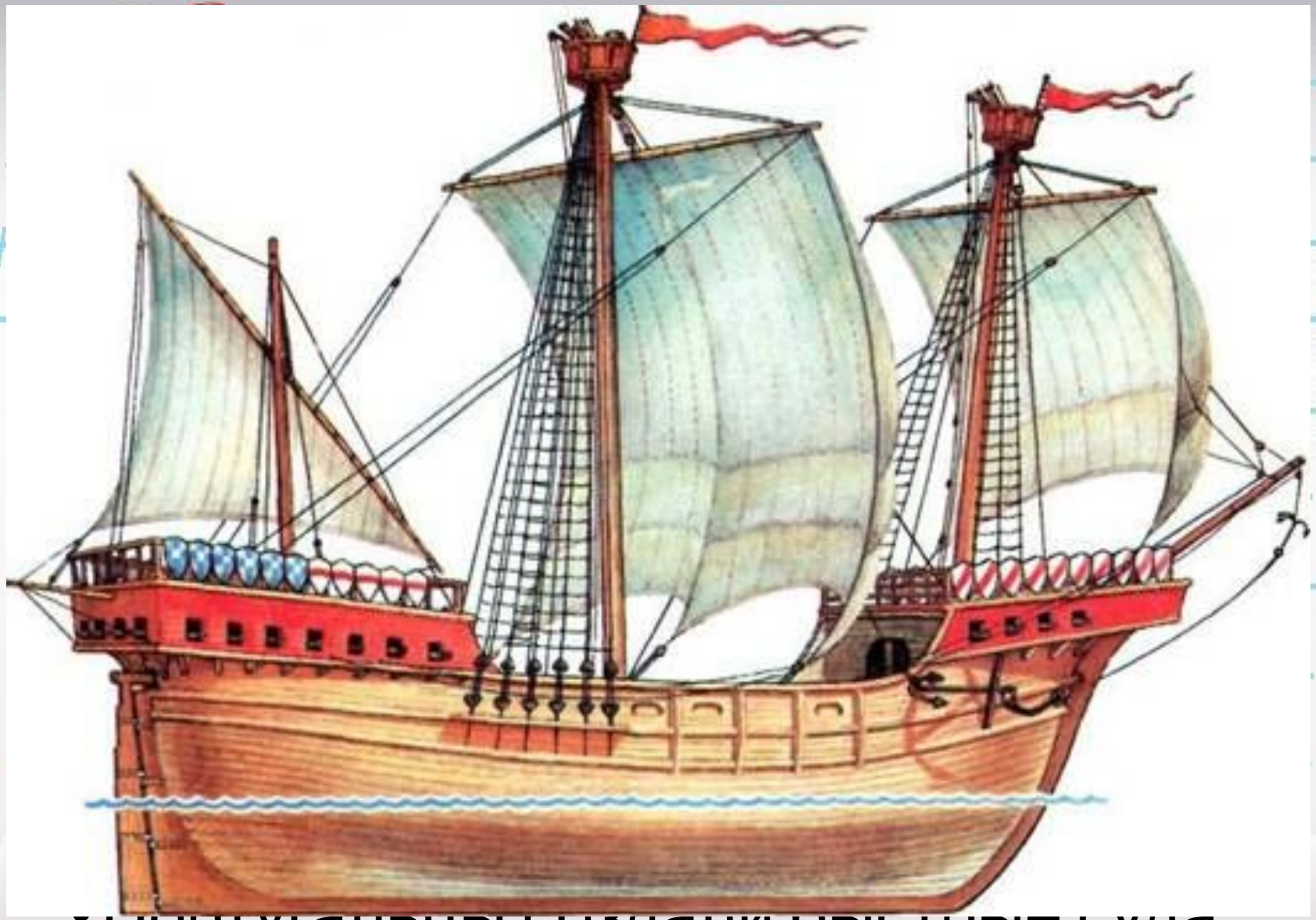

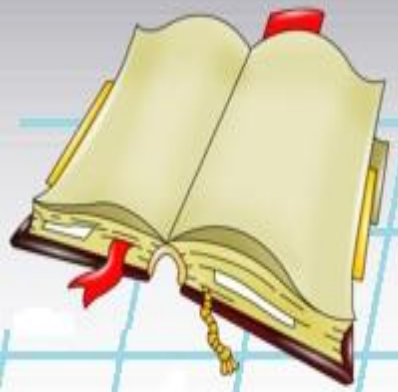

Португальцы создали быстрые суда
трёхмачтовые каравеллы

Начертите в тетради и заполните таблицу, используя текст учебника и информацию на слайдах

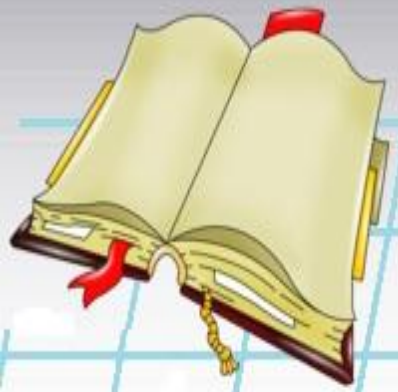

Путешественник	Время путешествий	Открытия	Значение экспедиций

Экспедиция Христофора Колумба

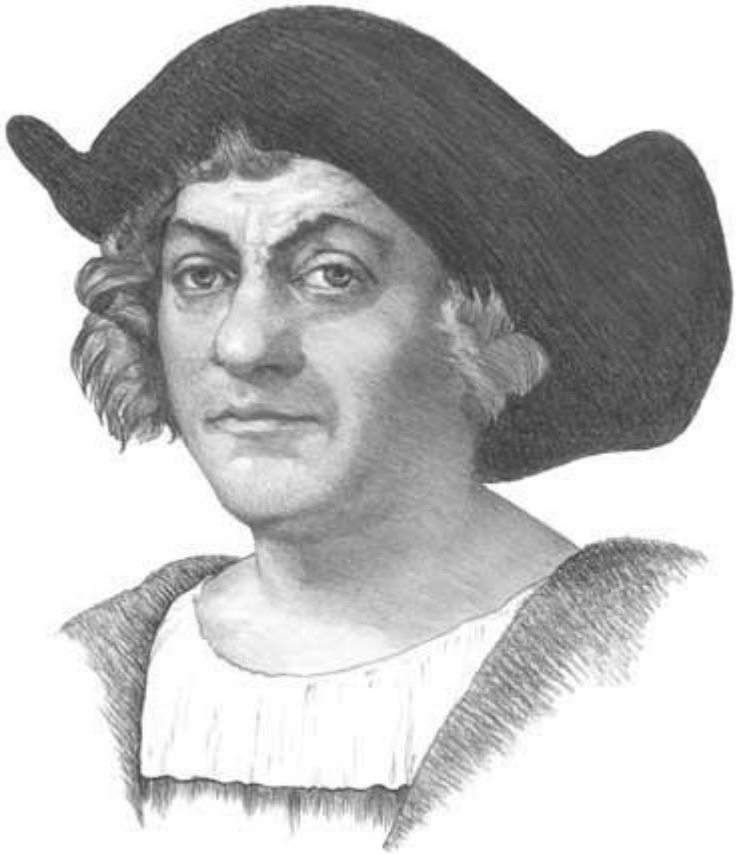

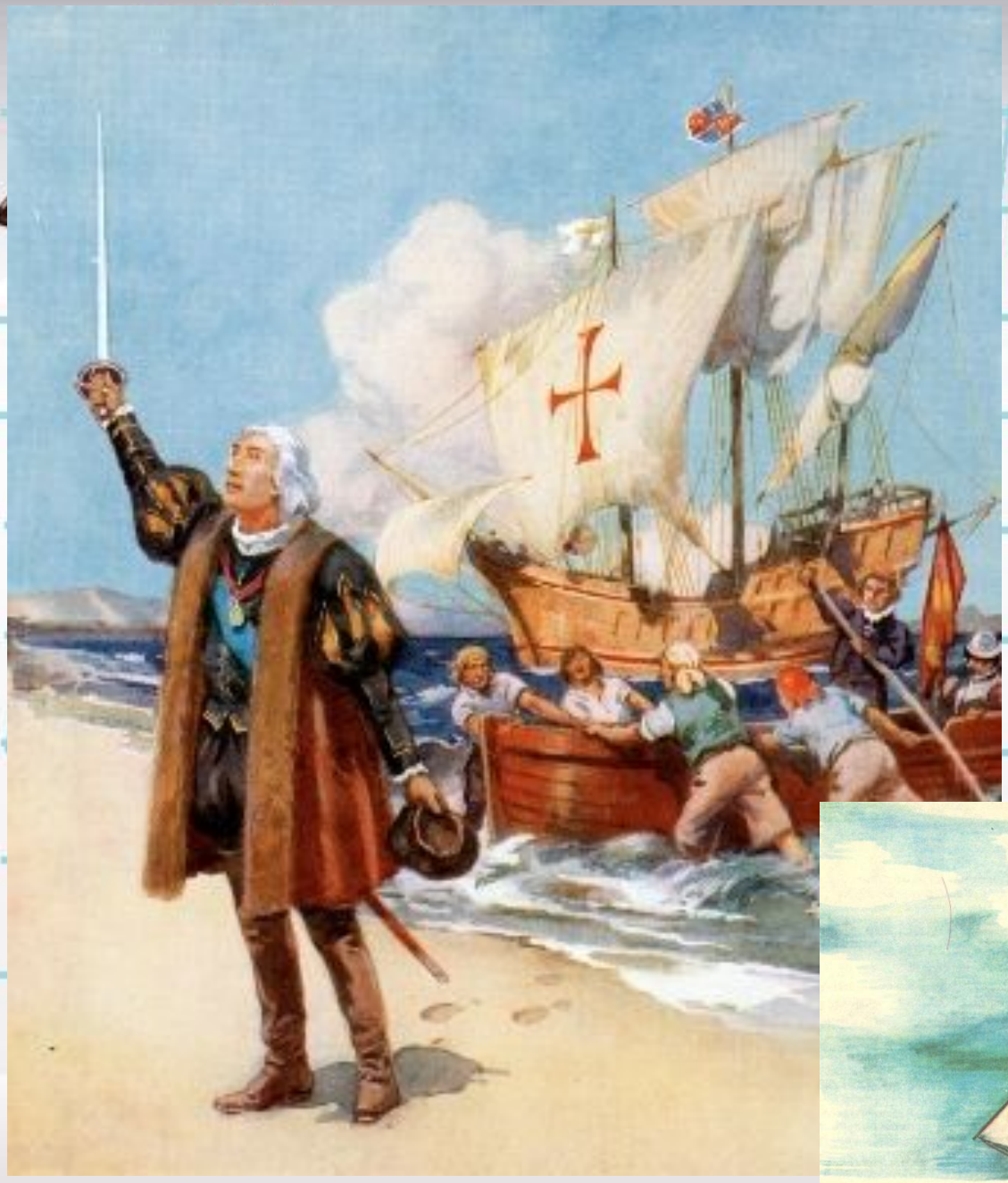

Христофор Колумб
1451—1506

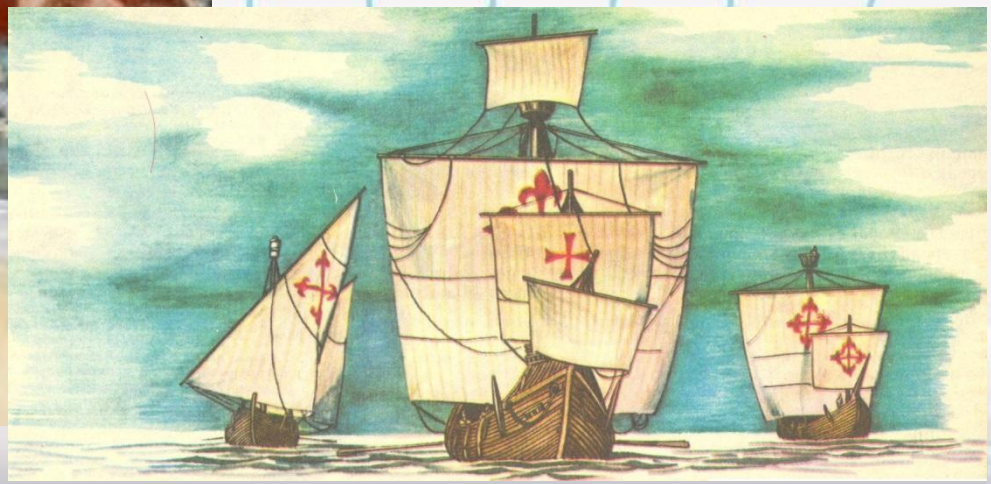

«Санта - Мария»
«Пинта»
«Нинья»

Великие географические открытия…

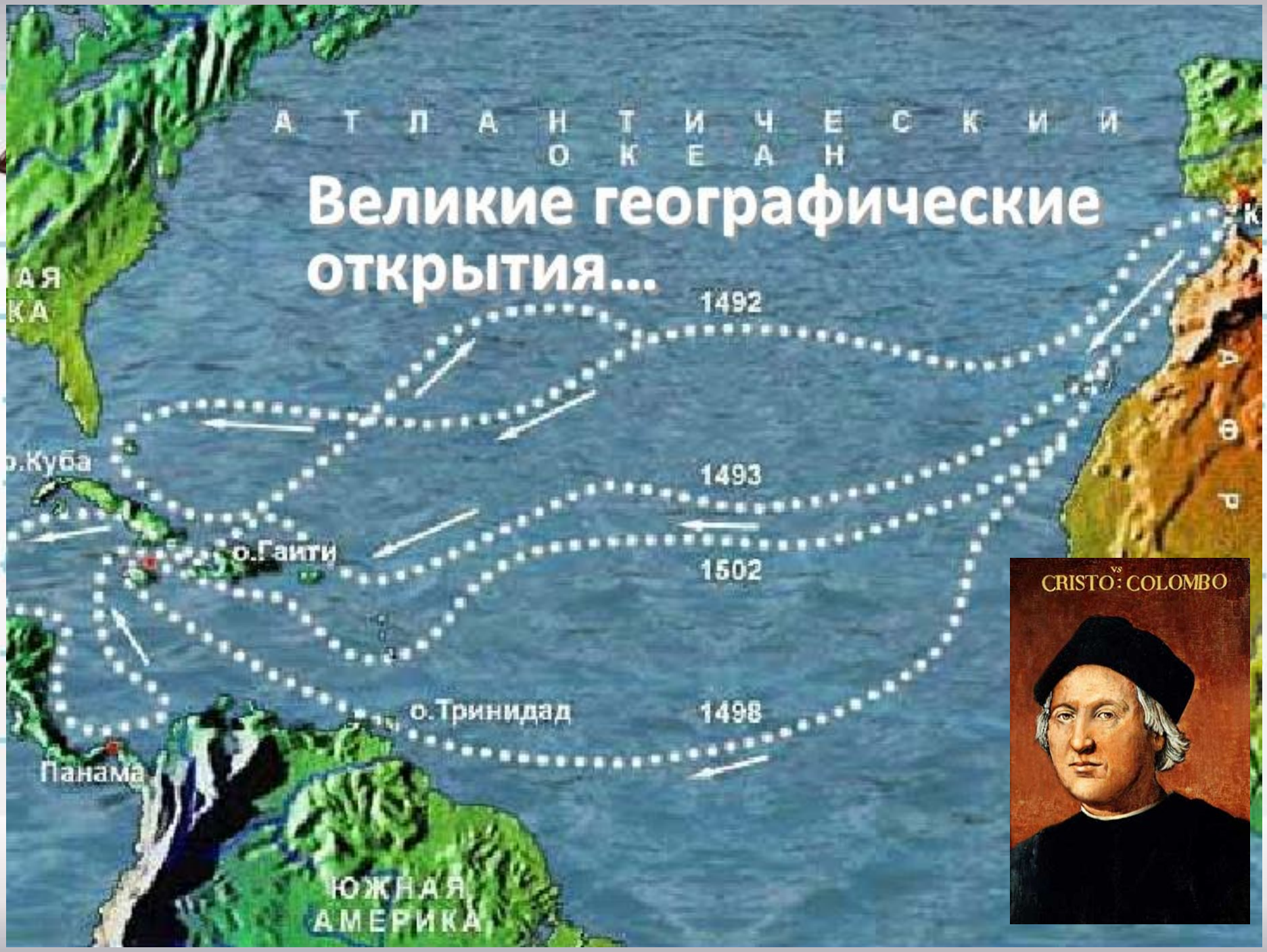

Физкультминутка

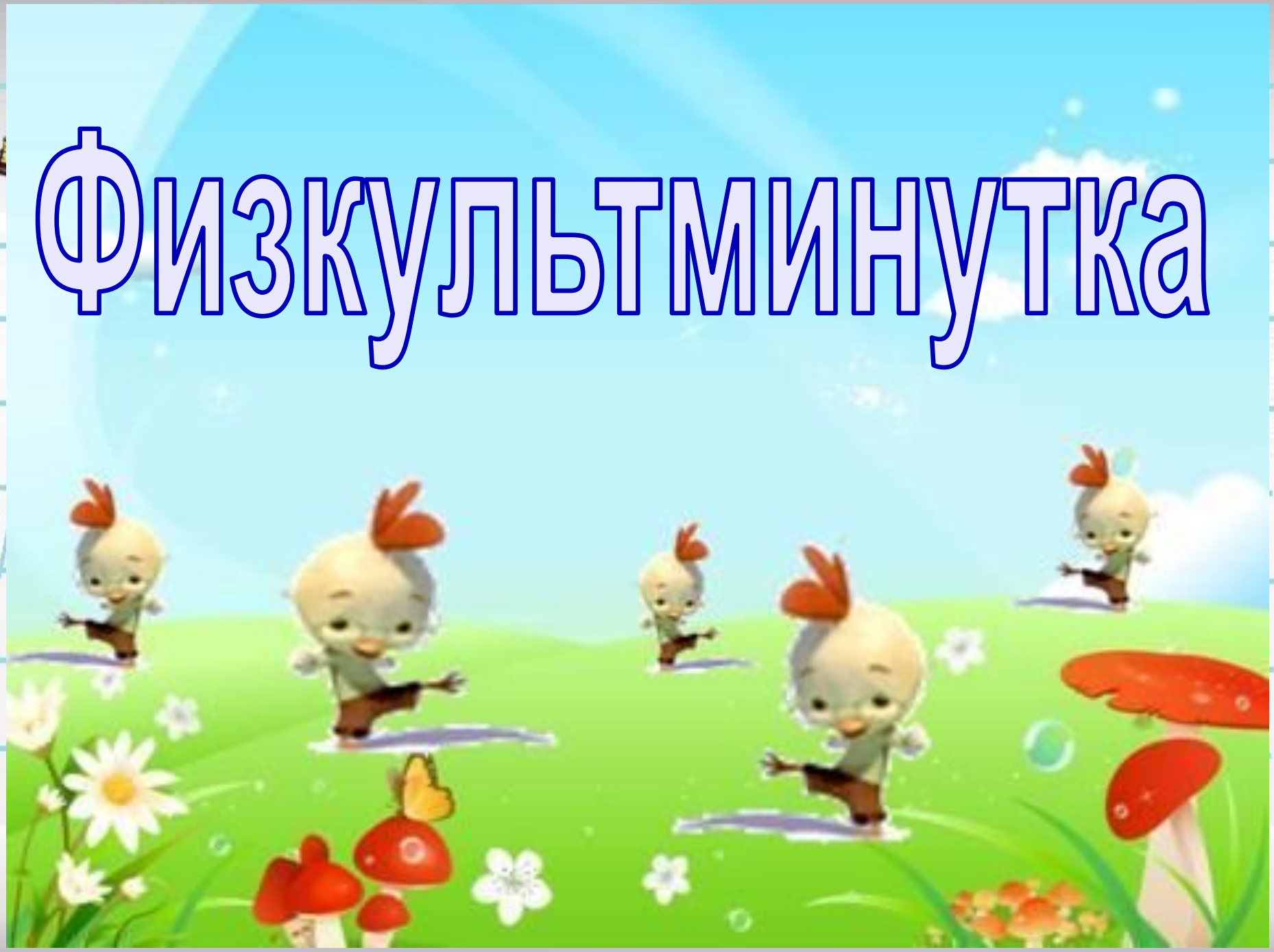

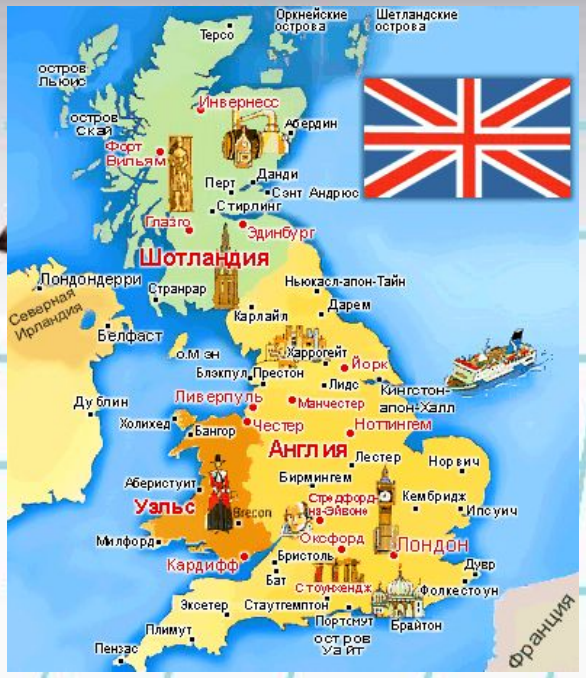
Оркнейские острова
Шетландские острова
Терсо
остров Льюис
Инвернесс
остров Скай
Абердин
Форт Вильям
Данди
Перт
Сэнт Андрюс
Стирлинг
Глазго
Эдинбург
Шотландия
Лондондерри
Ньюкасл-апон-Тайн
Странрар
Северная Ирландия
Карлайл
Дарем
Белфаст
Харрогейт
Йорк
Блэкпул
Престон
Лидс
Ливерпуль
Манчестер
Кингстон-апон-Халл
Дублин
Холихед
Бангор
Честер
Ноттингем
Англия
Лестер
Норвич
Бирмингем
Аберистуит
Уэльс
Стратфорд-на-Эйвоне
Кембридж
Ипсуич
Милфорд
Оксфорд
Лондон
Кардифф
Бристоль
Дувр
Бат
Стоунхендж
Фолкестон
Эксетер
Стаутемптон
Плимут
Портсмут
Брайтон
Пензас
остров Уайт
Франция

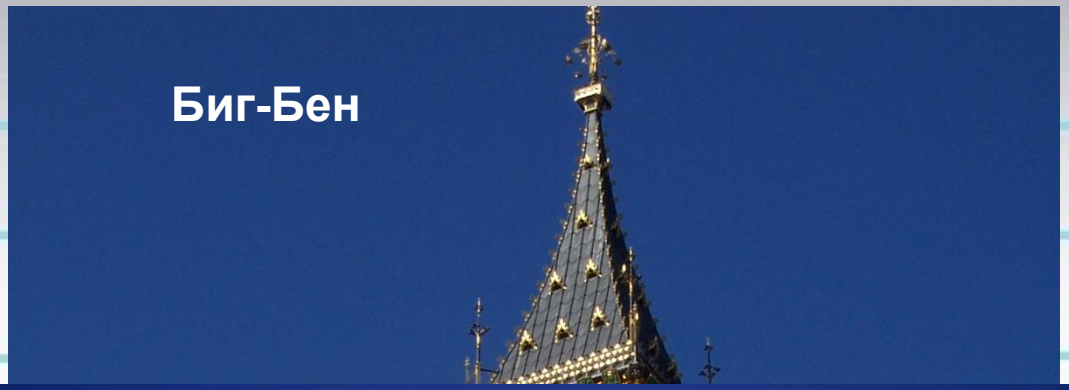
Биг-Бен

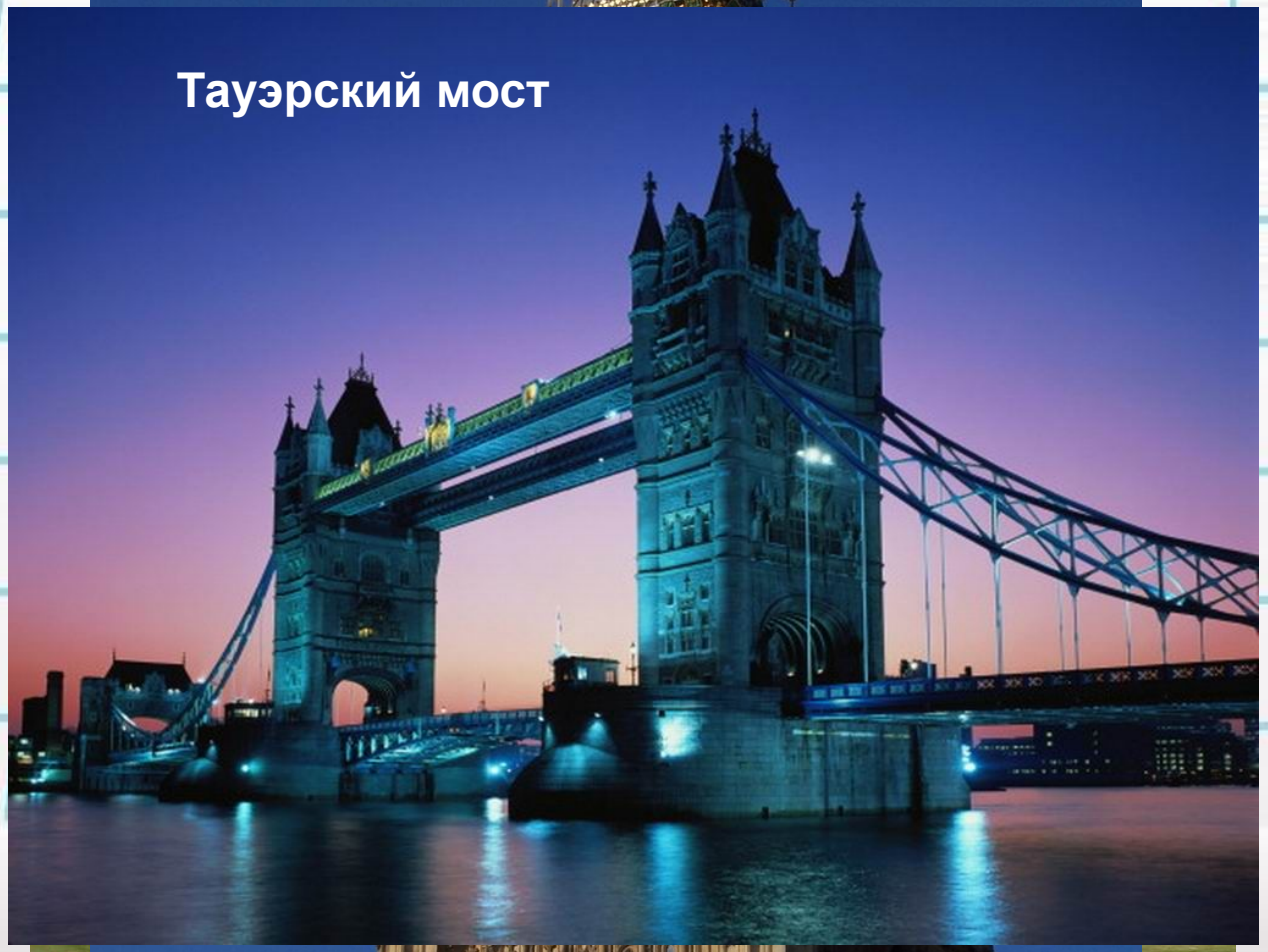
Тауэрский мост

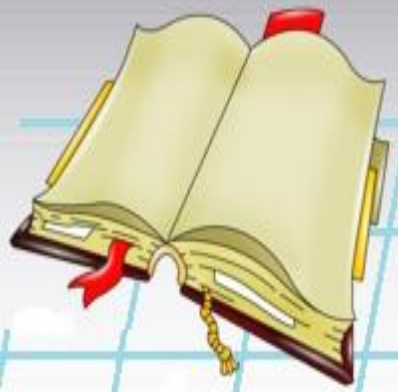

Открытие южного морского пути в Индию

БАРТОЛОМЕУ ДИАШ

В 1488 г. **БАРТОЛОМЕУ ДИАШ** достиг южной оконечности Африки, открыл мыс Бурь, впоследствии названный мысом Доброй Надежды. Плавание Диаша открыло перед португальцами перспективу освоения морского пути в Индию вокруг Африки.

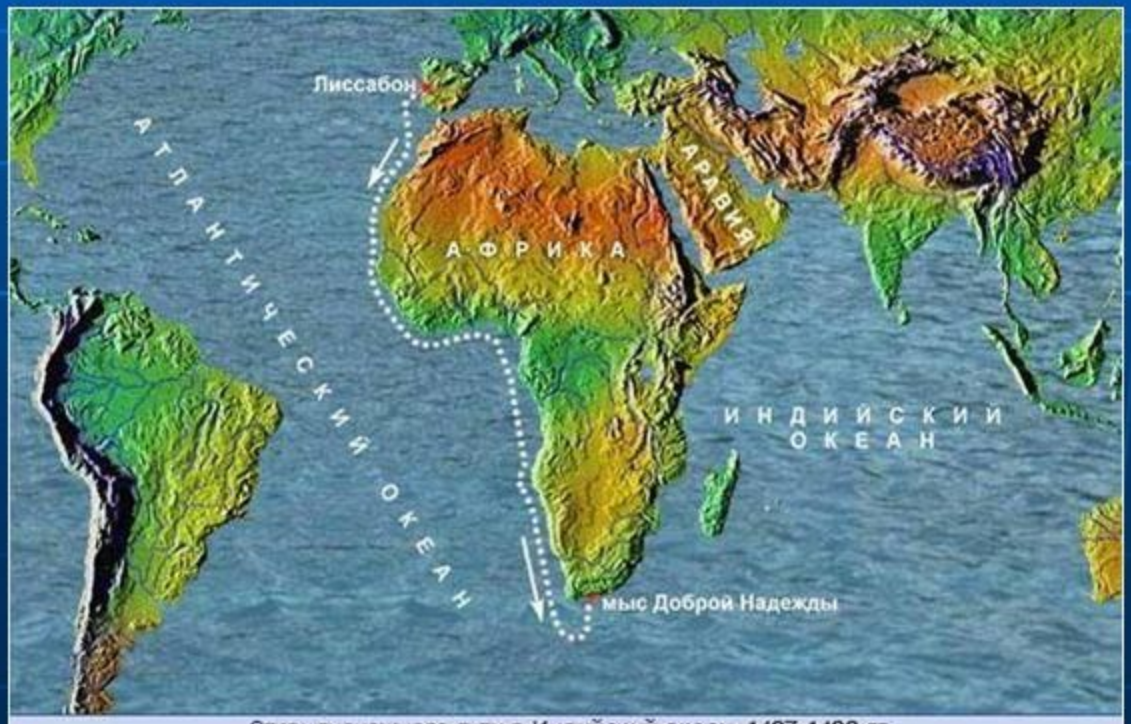

Открытие южного пути в Индийский океан. 1487-1488 гг.

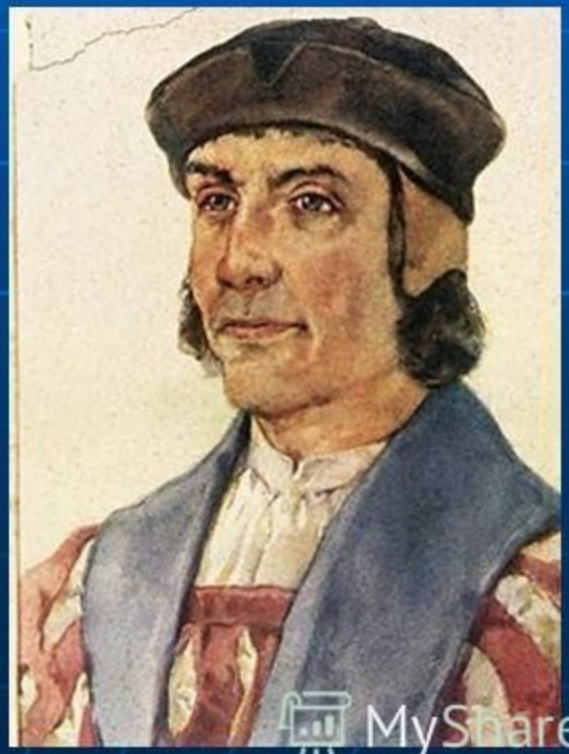

MyShared

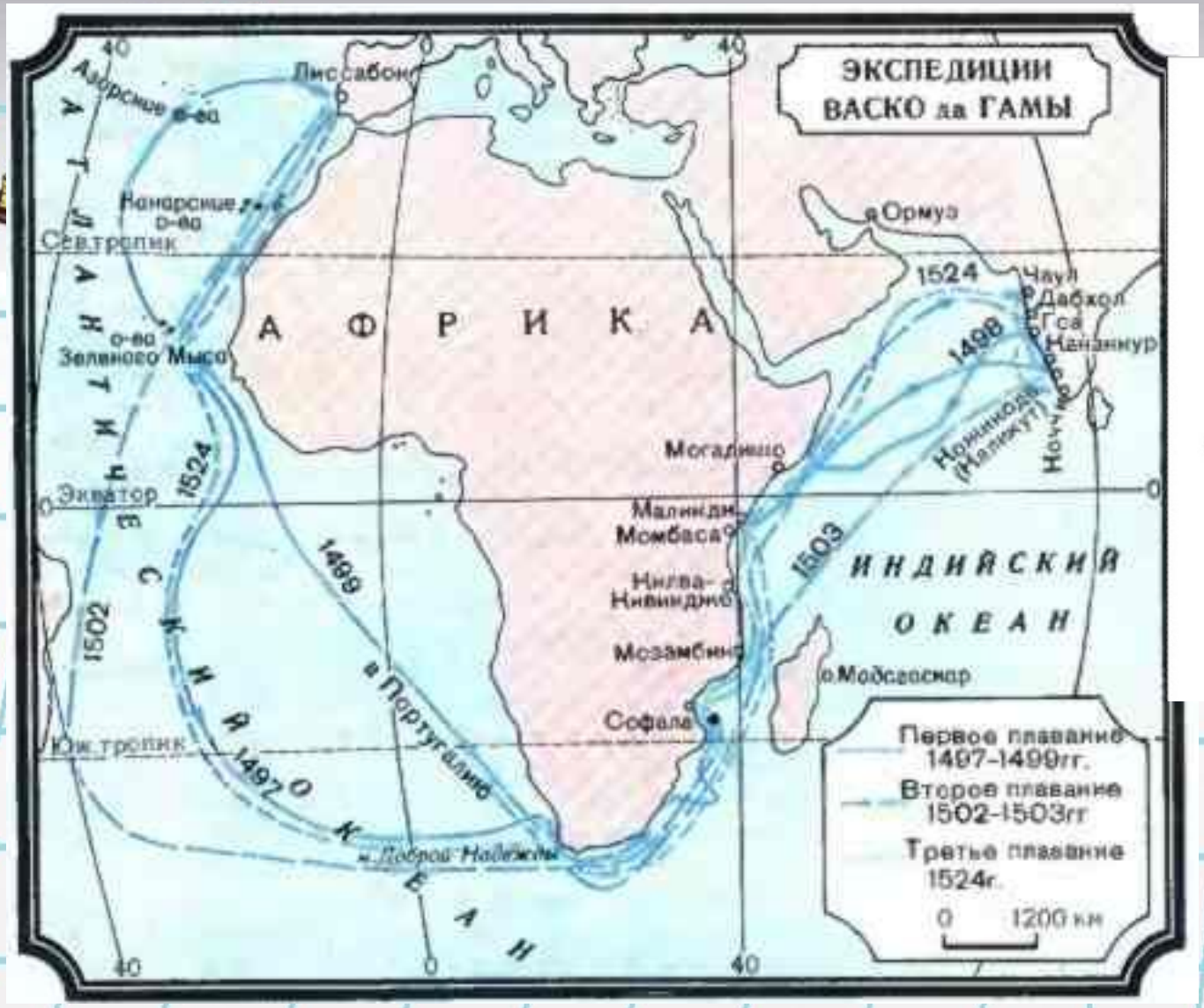

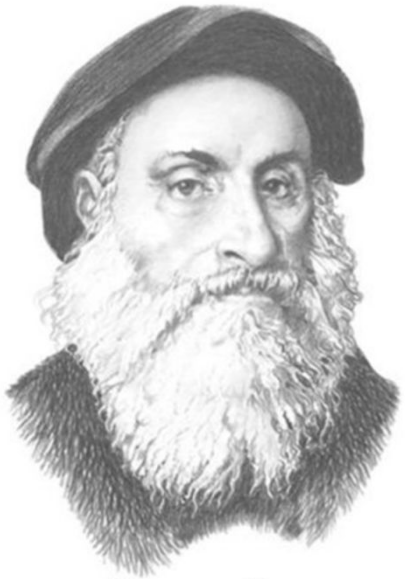

Васко да Гама
1469—1524

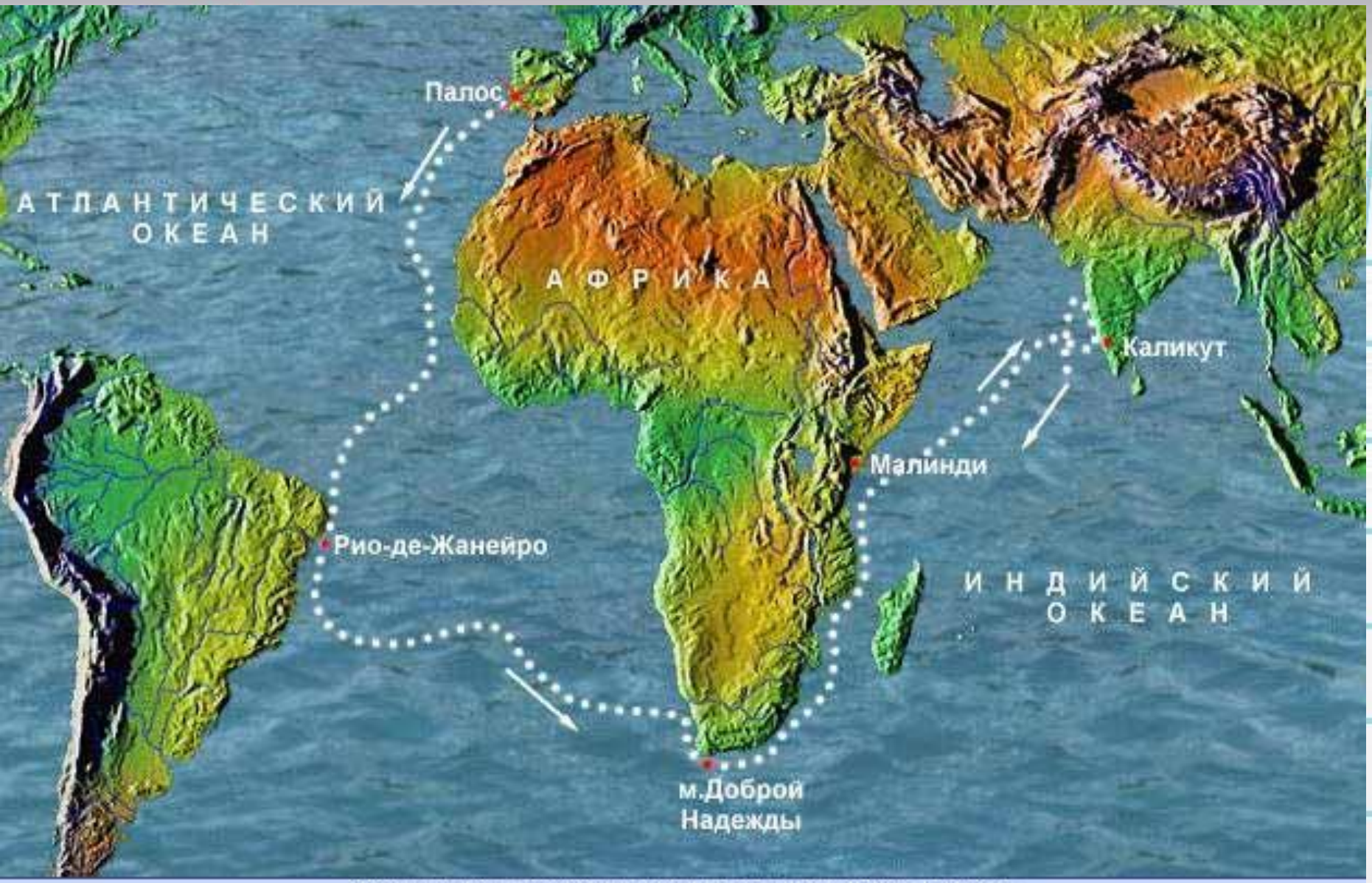

Открытие морского пути в Индию. 1497-1499 гг.

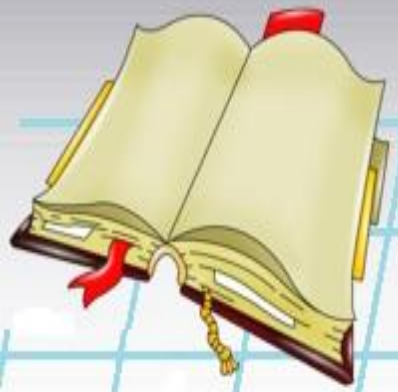

Первое кругосветное плавание

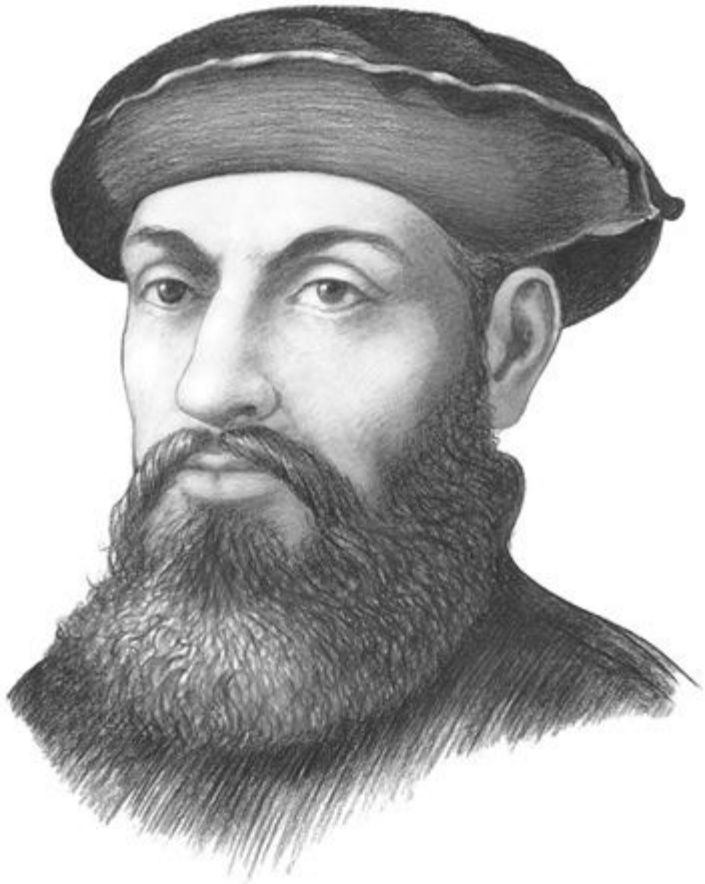

Фернан Магеллан
1470—1521

Фернан Магеллан вошёл в историю как первый человек на Земле, совершивший кругосветное путешествие, то есть обогнувший земной шар.

Ф. Магеллан, как и Колумб, хотел найти короткий путь в Индию.

MyShared

Кругосветное путешествие Магеллана

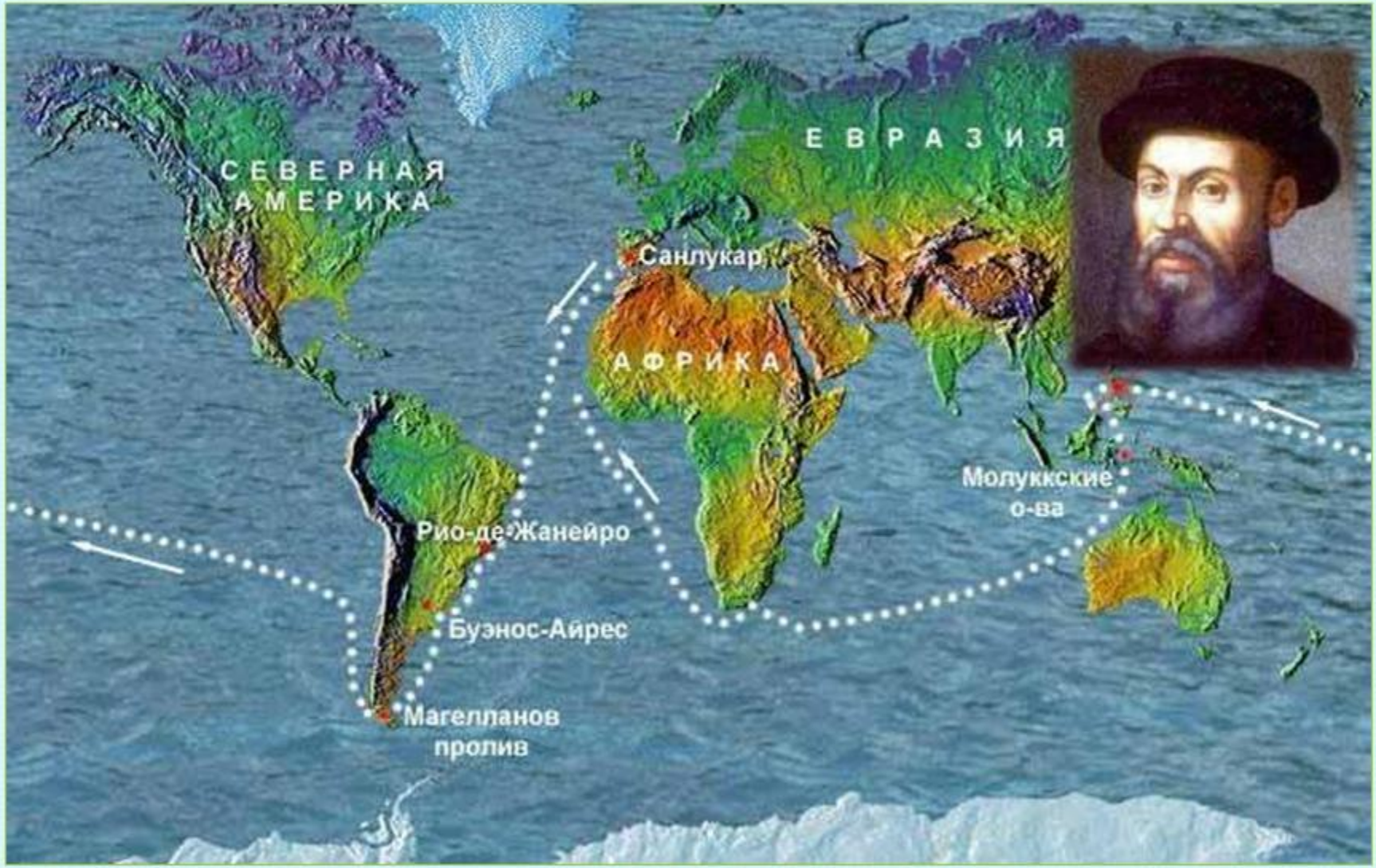

КАРТА ПУТЕШЕСТВИЙ ФЕРНАНА МАГЕЛЛАНА И ФРЭНСИСА ДРЕЙКА

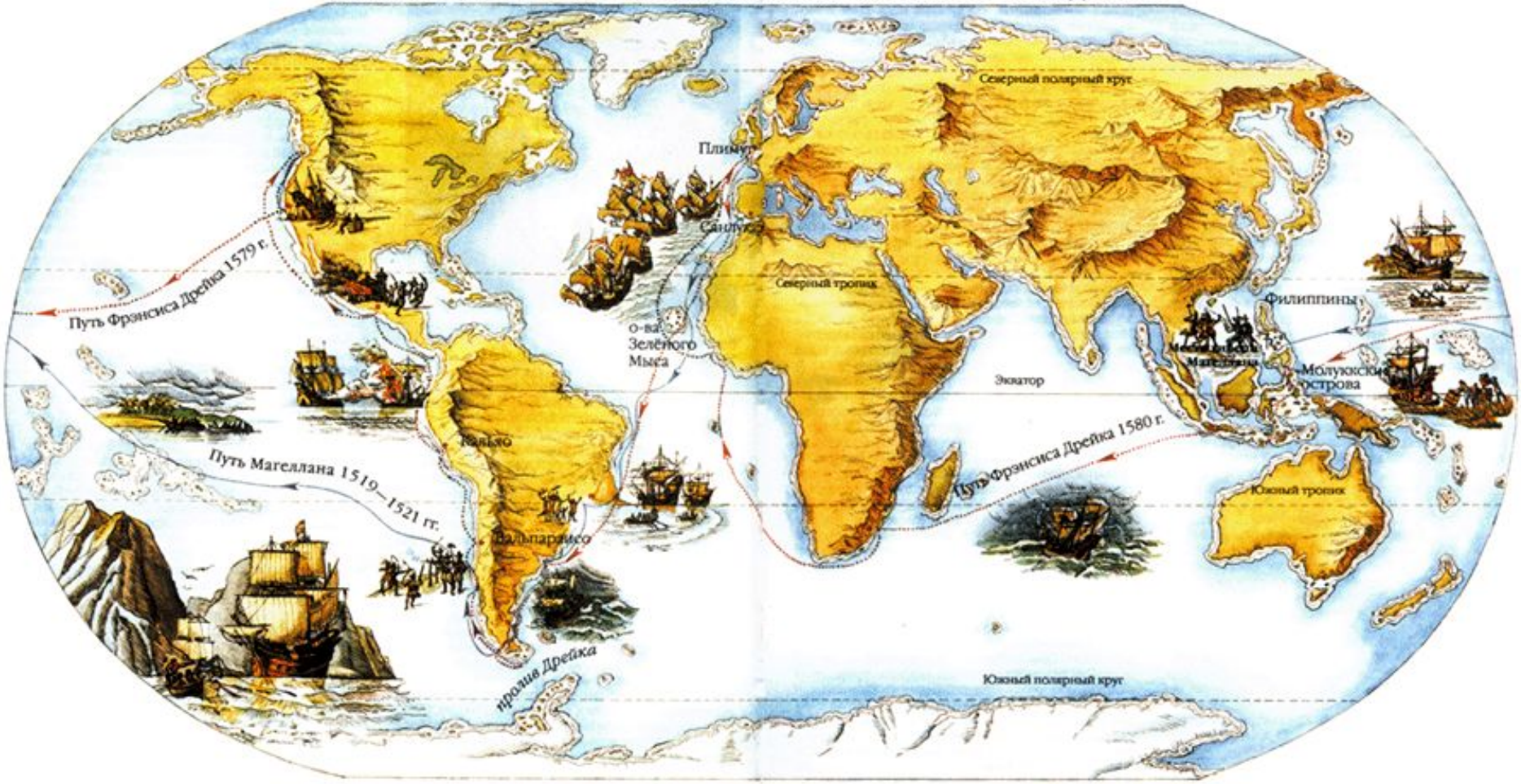

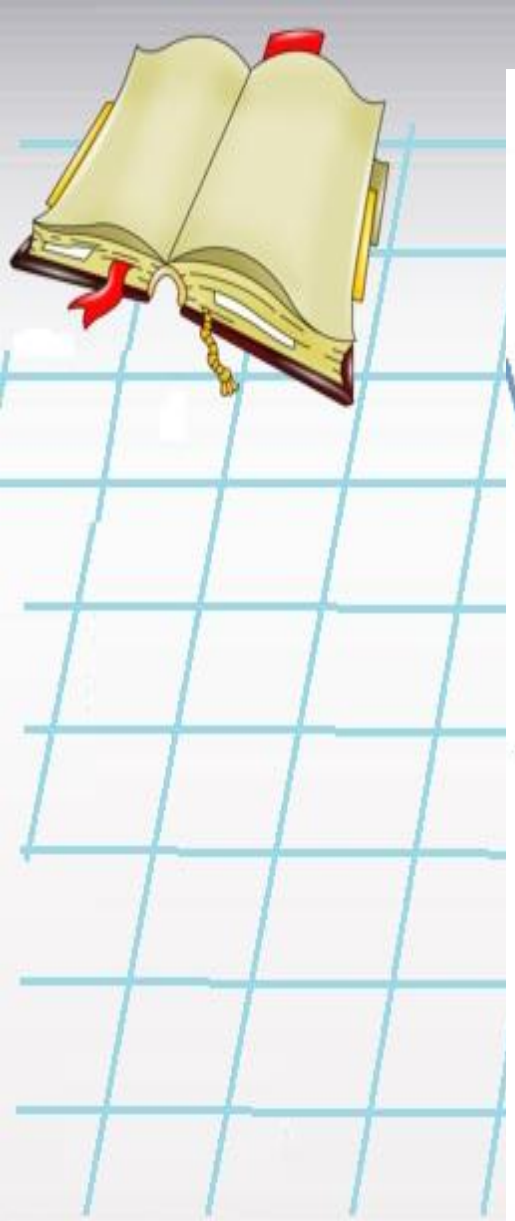

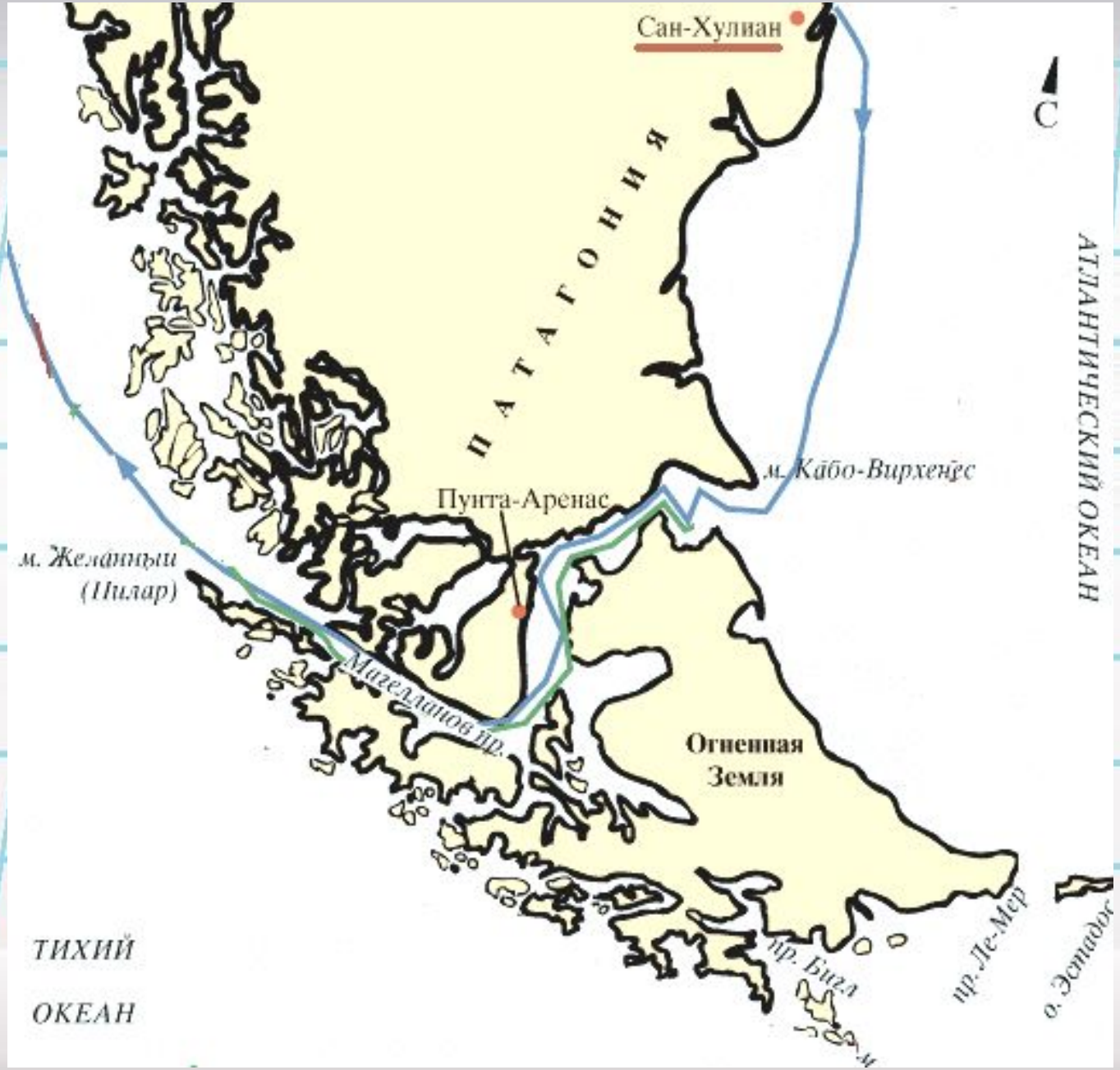
Сан-Хулиан
С
ПАТАГОНИЯ
АТЛАНТИЧЕСКИЙ ОКЕАН
м. Кабо-Вирхенес
Пунта-Аренас
м. Желанный
(Пилар)
Магелланов пр.
Огненная
Земля
пр. Бигл
пр. Ле-Мер
о. Эстадос
ТИХИЙ
ОКЕАН

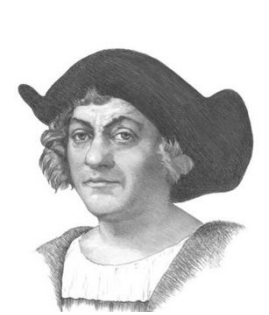 1	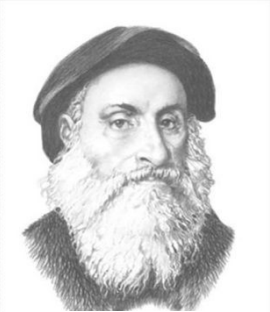 2	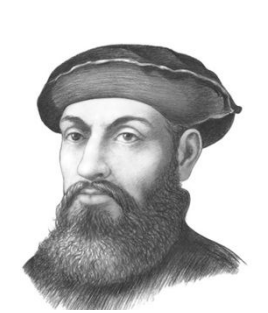 3	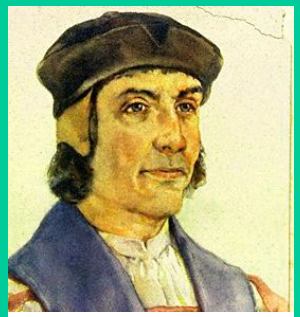 4
1497 - 1499	1492	1487 - 1488	1519 - 1522
Бартоломеу Диаш	Фернанн Магеллан	Христофор Колумб	Васко да Гама
Первое кругосветное плавание	Мыс Доброй Надежды в Африке	Морской путь в Индию	Открытие Америки

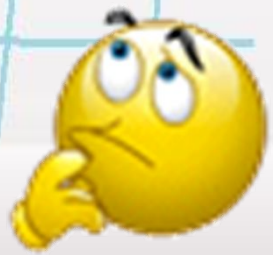

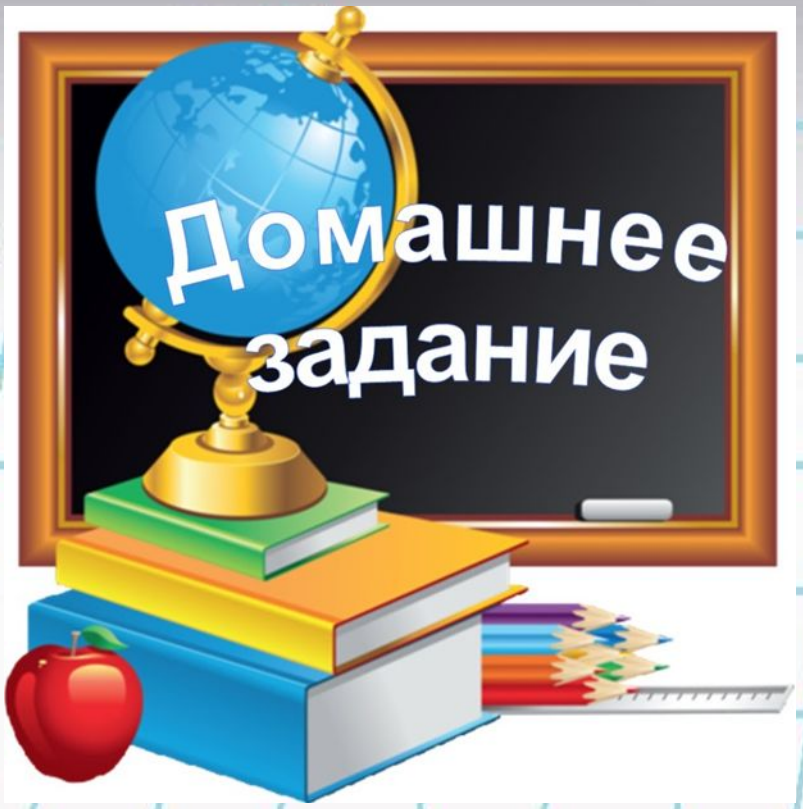

1. Стр.*11 – 13*, прочитать, пересказать, записи в тетради выучить, уметь показывать маршруты экспедиций на карте
2. вопрос *5* с.*13*

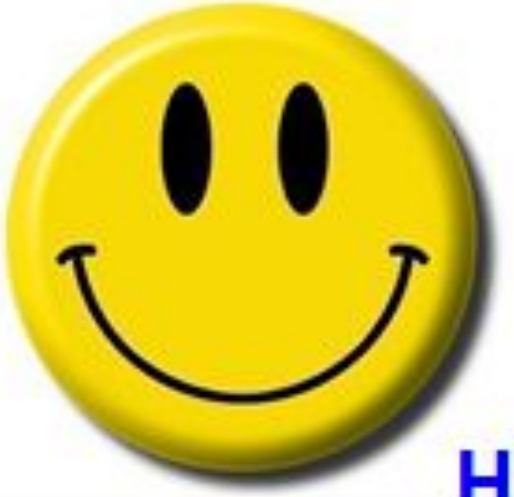

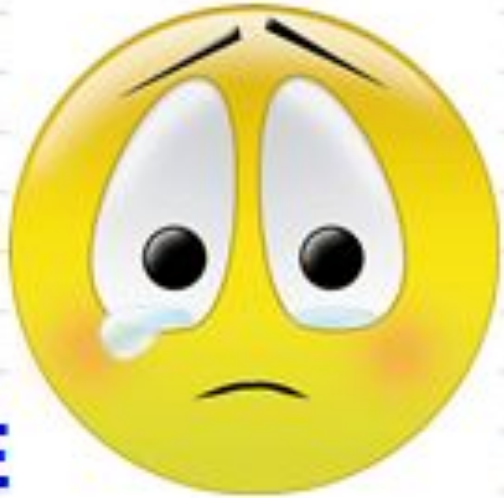

ВАШЕ НАСТРОЕНИЕ В КОНЦЕ УРОКА?

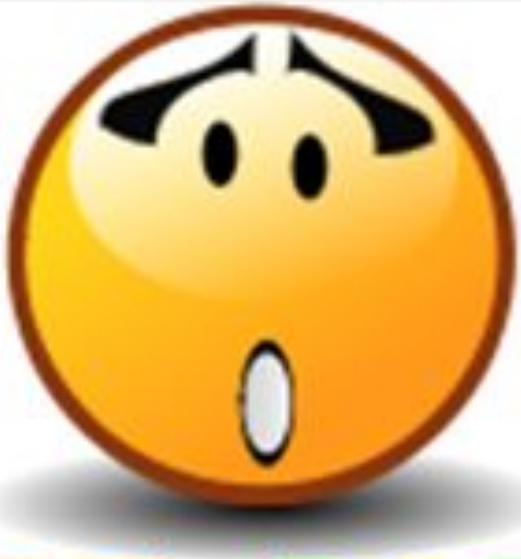

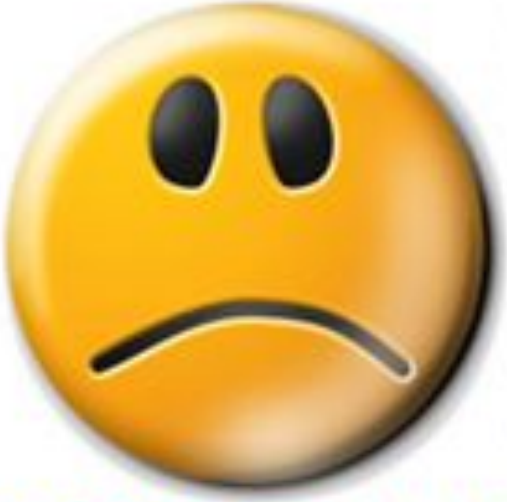