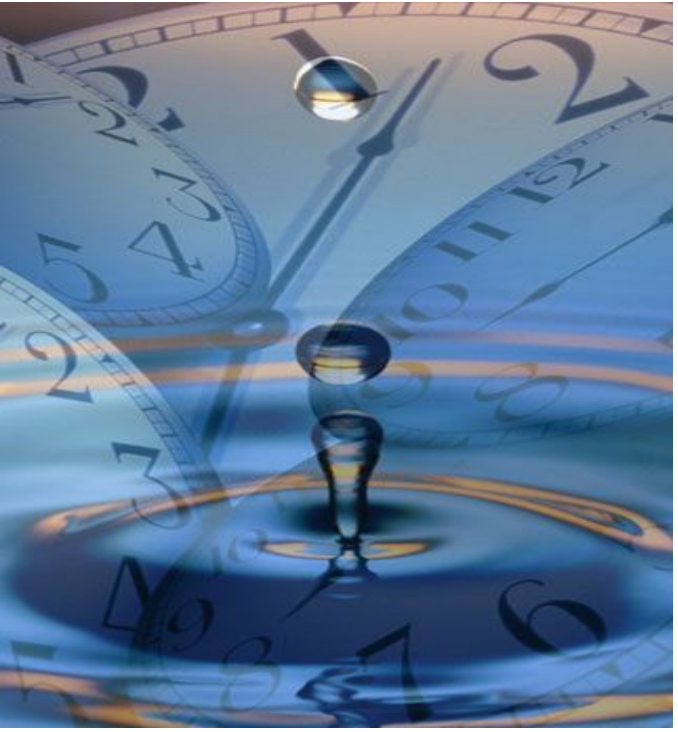

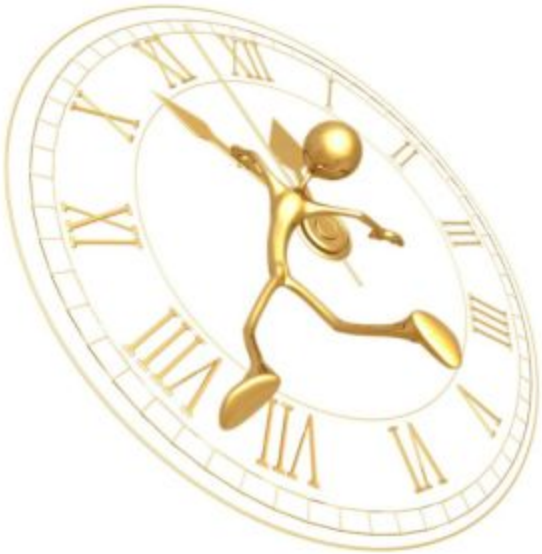

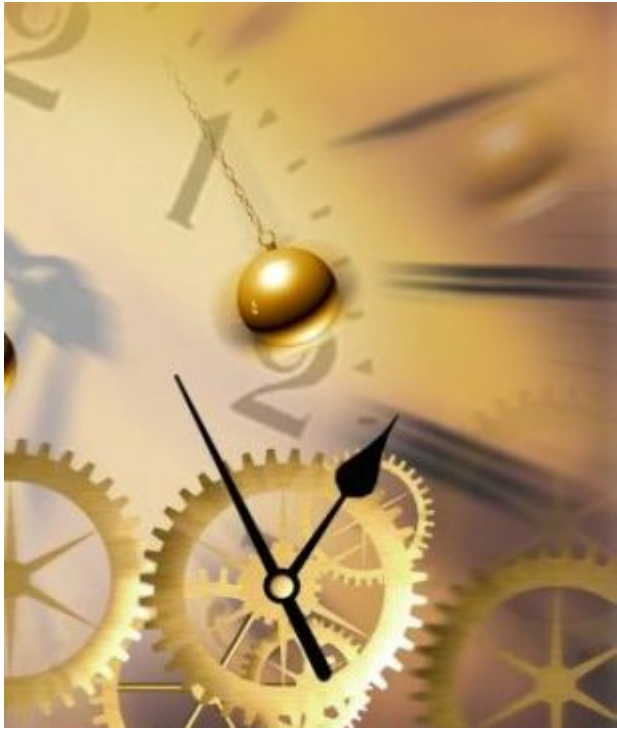

Разница во времени на территории Казахстана. Часовые пояса.

Куда уходит время?

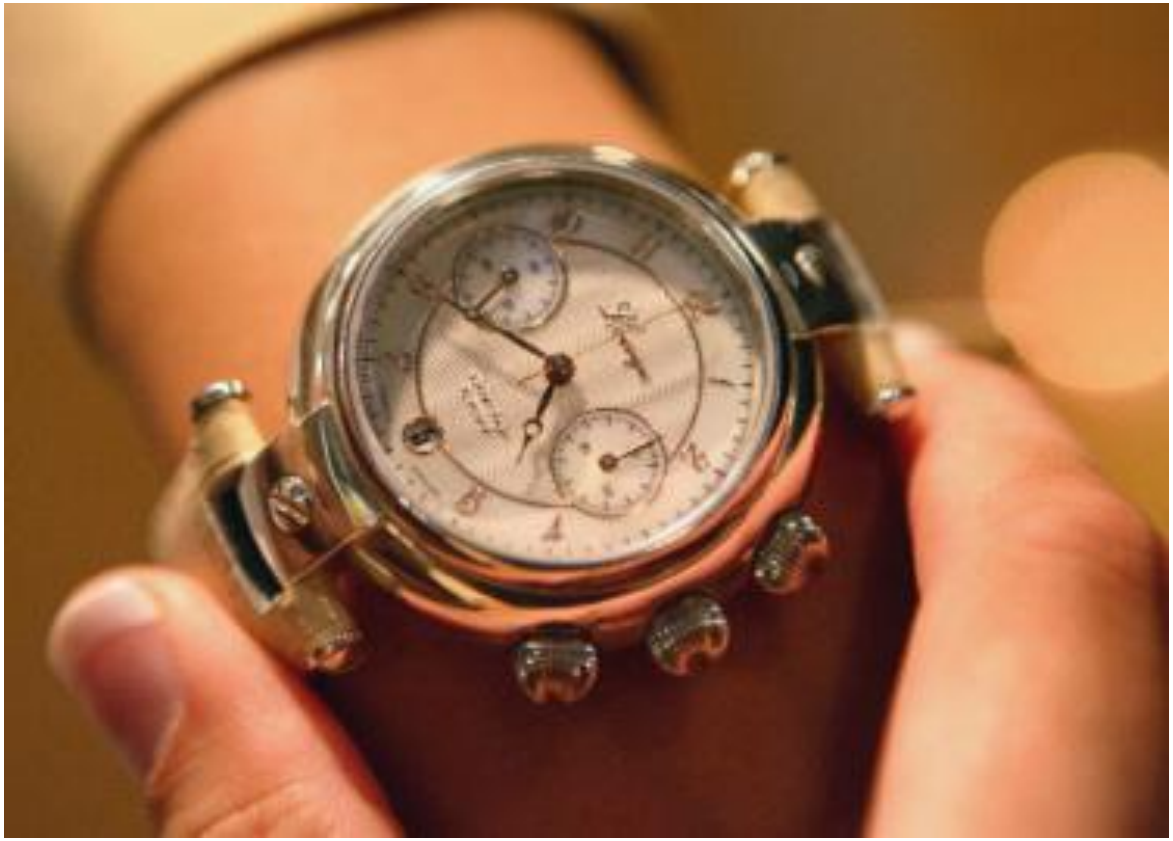

Почему происходит смена дня и ночи на Земле?

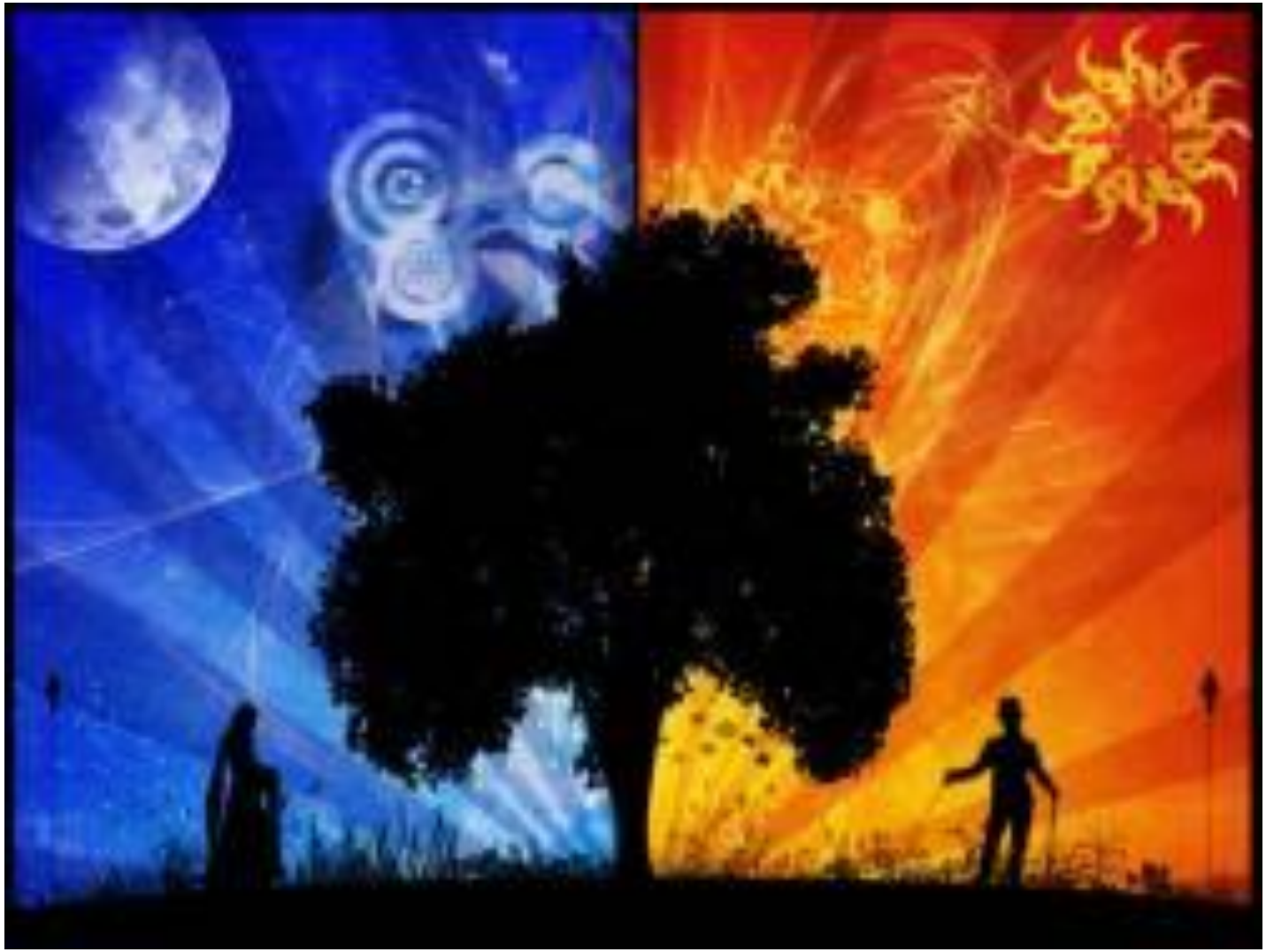

В каком времени мы живем?

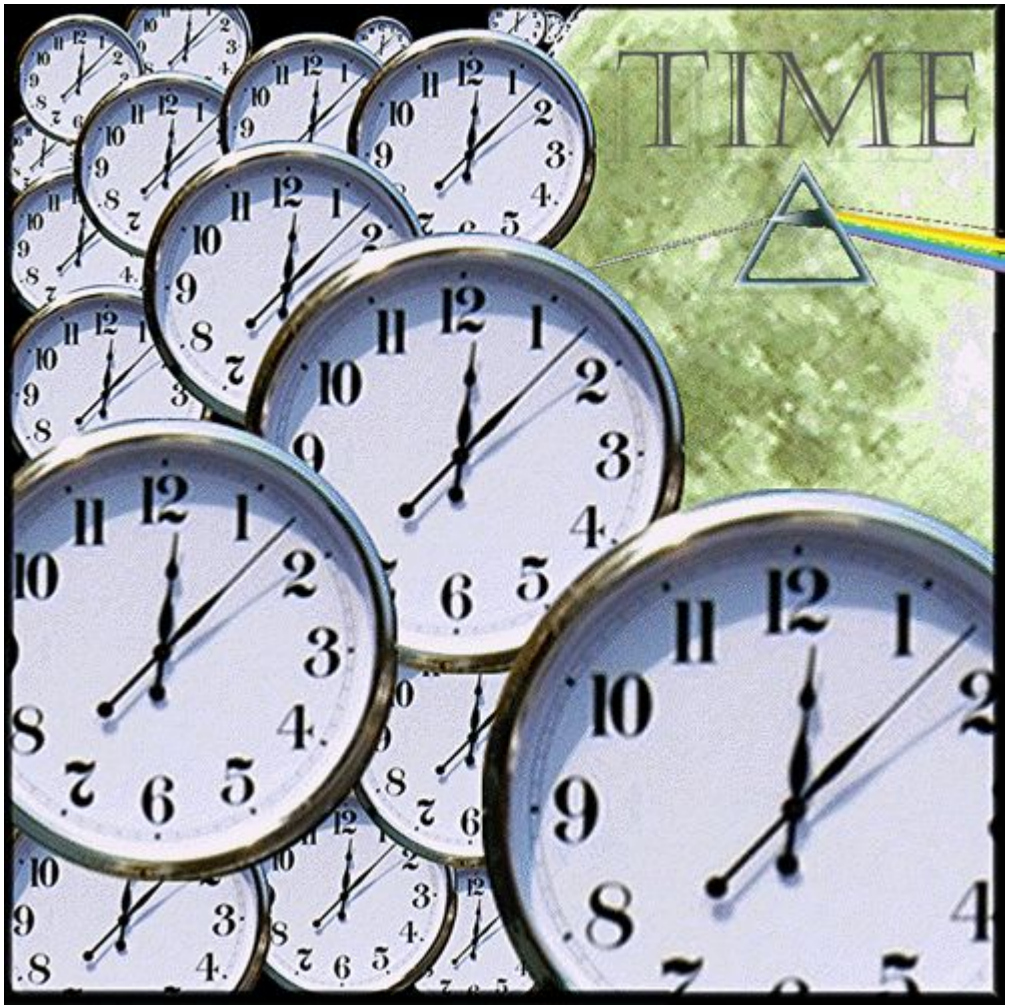

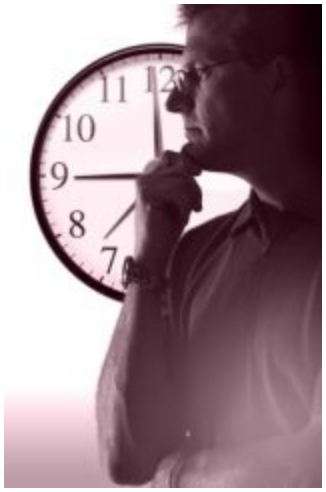

На чем основана система поясного времени?

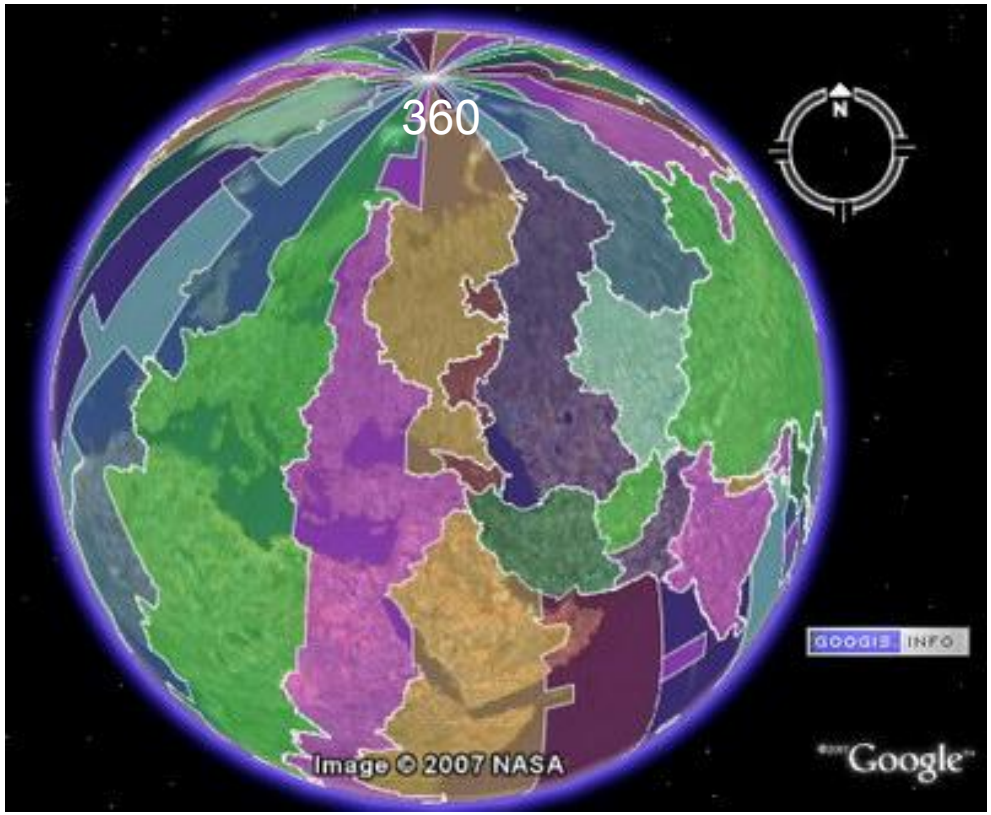

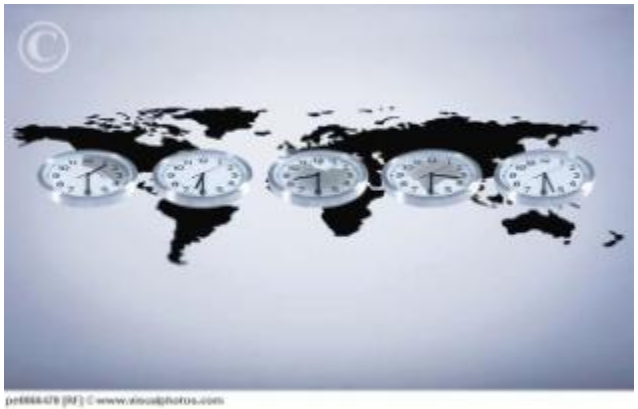

360 градусов : 24часа = 15 градусов (расстояние, которое проходит наша Земля за 1 час вокруг своей оси)

Сколько всего на Земле часовых поясов?

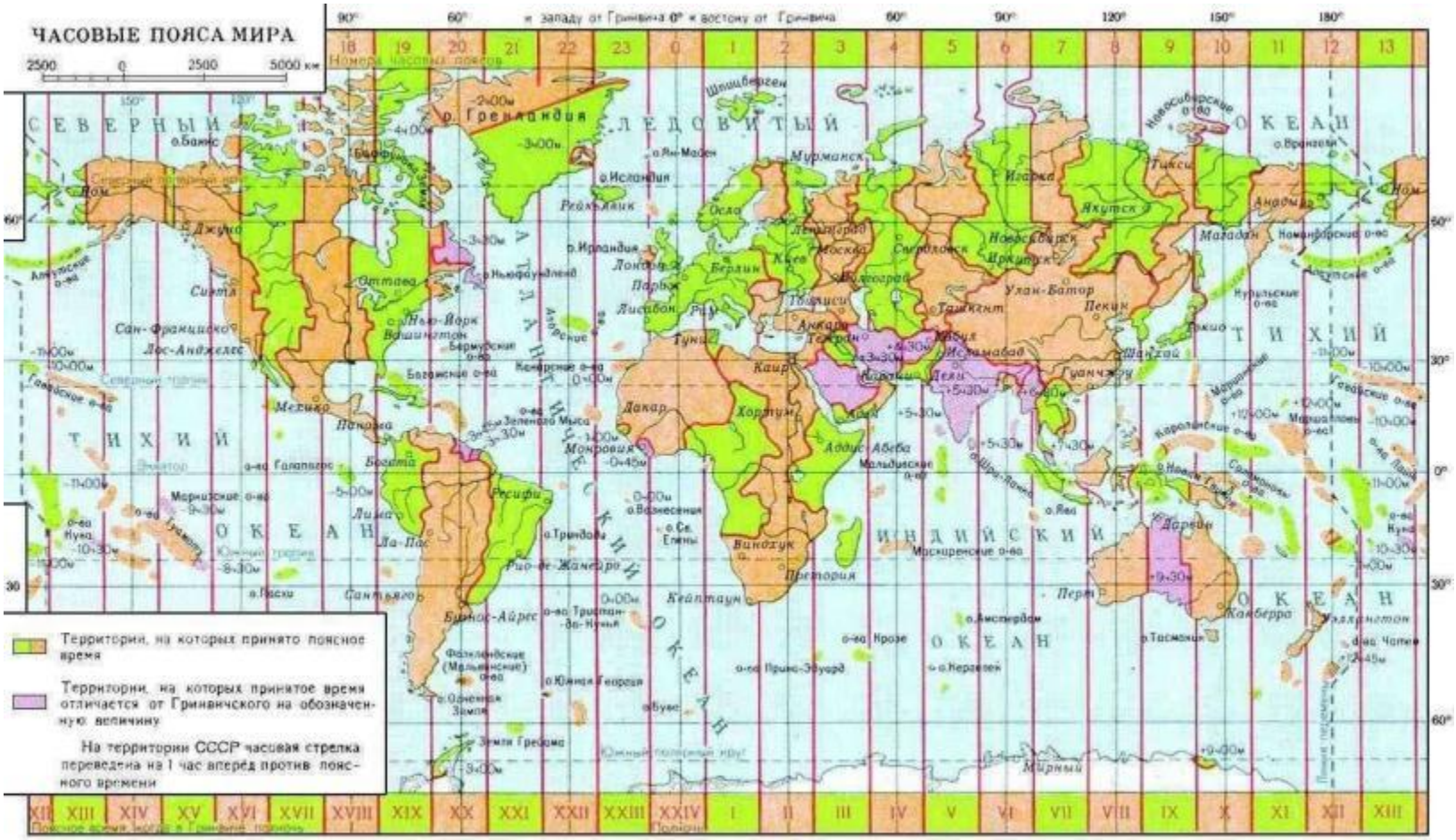

По ходу изучения материала заполните в тетради таблицу

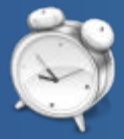

Вид времени	Определение
Местное	
Поясное	
Декретное	

Местное время

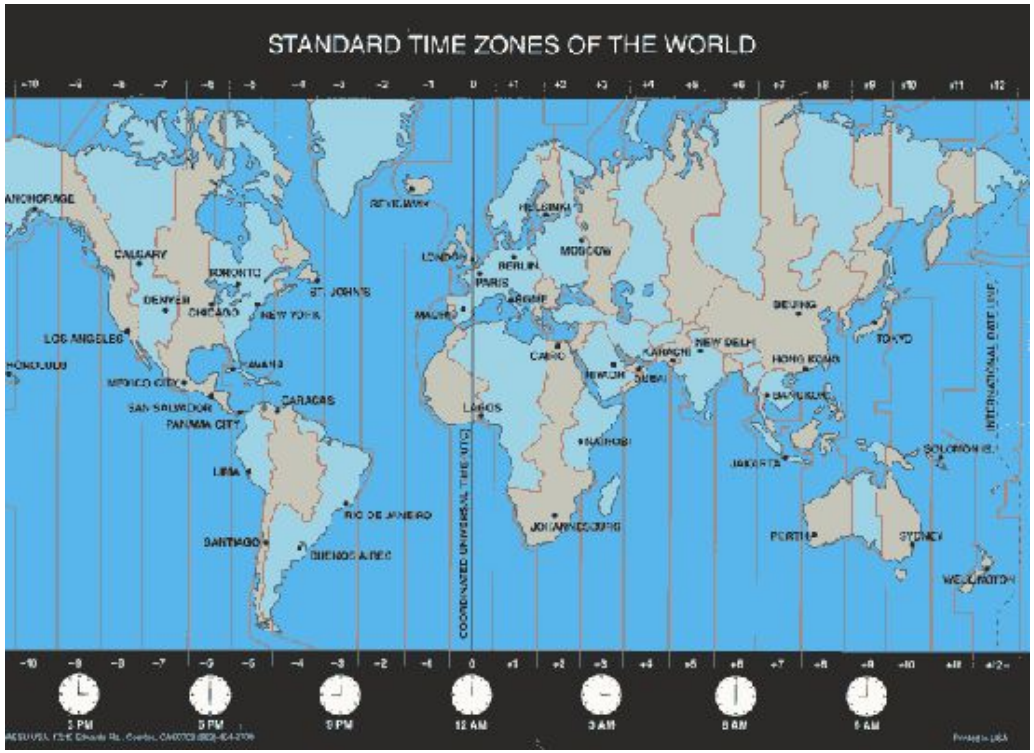

Местное время – это время на меридиане в данный момент.

Поясное время

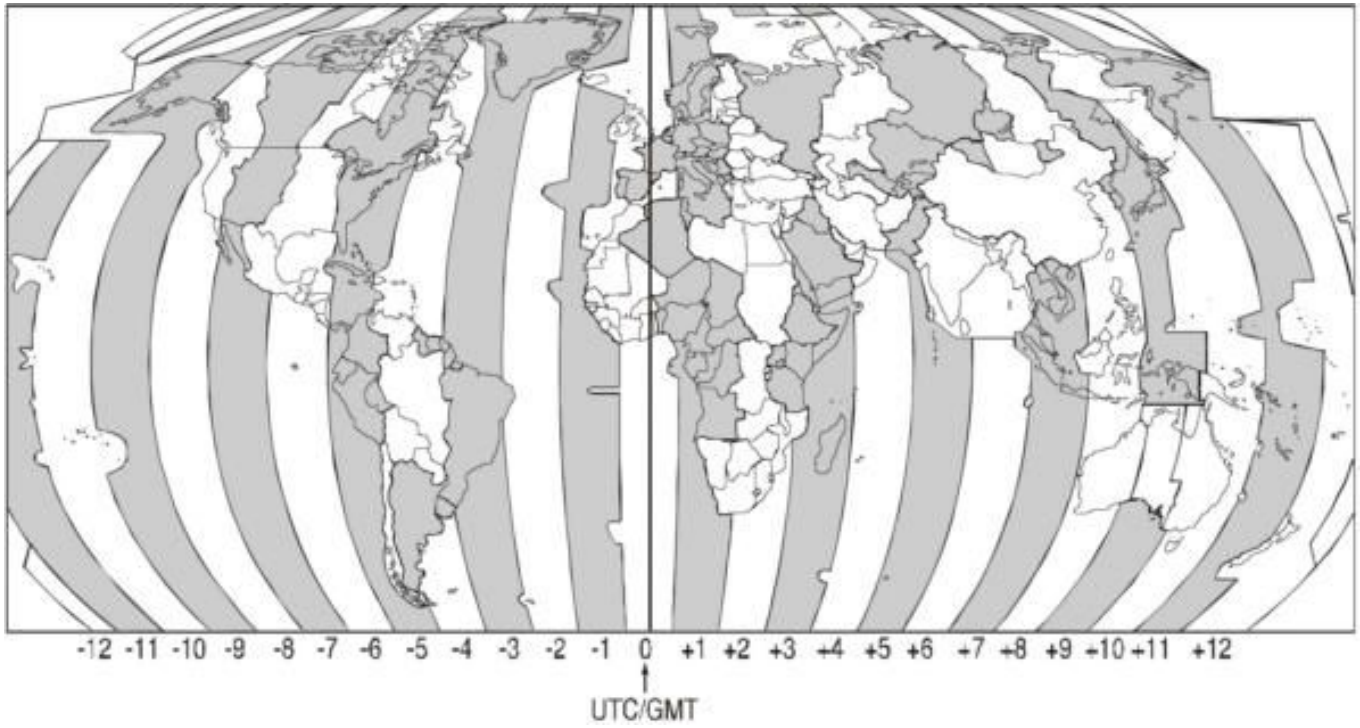

Поясное время – это время в границах одного часового пояса.

Поясное время

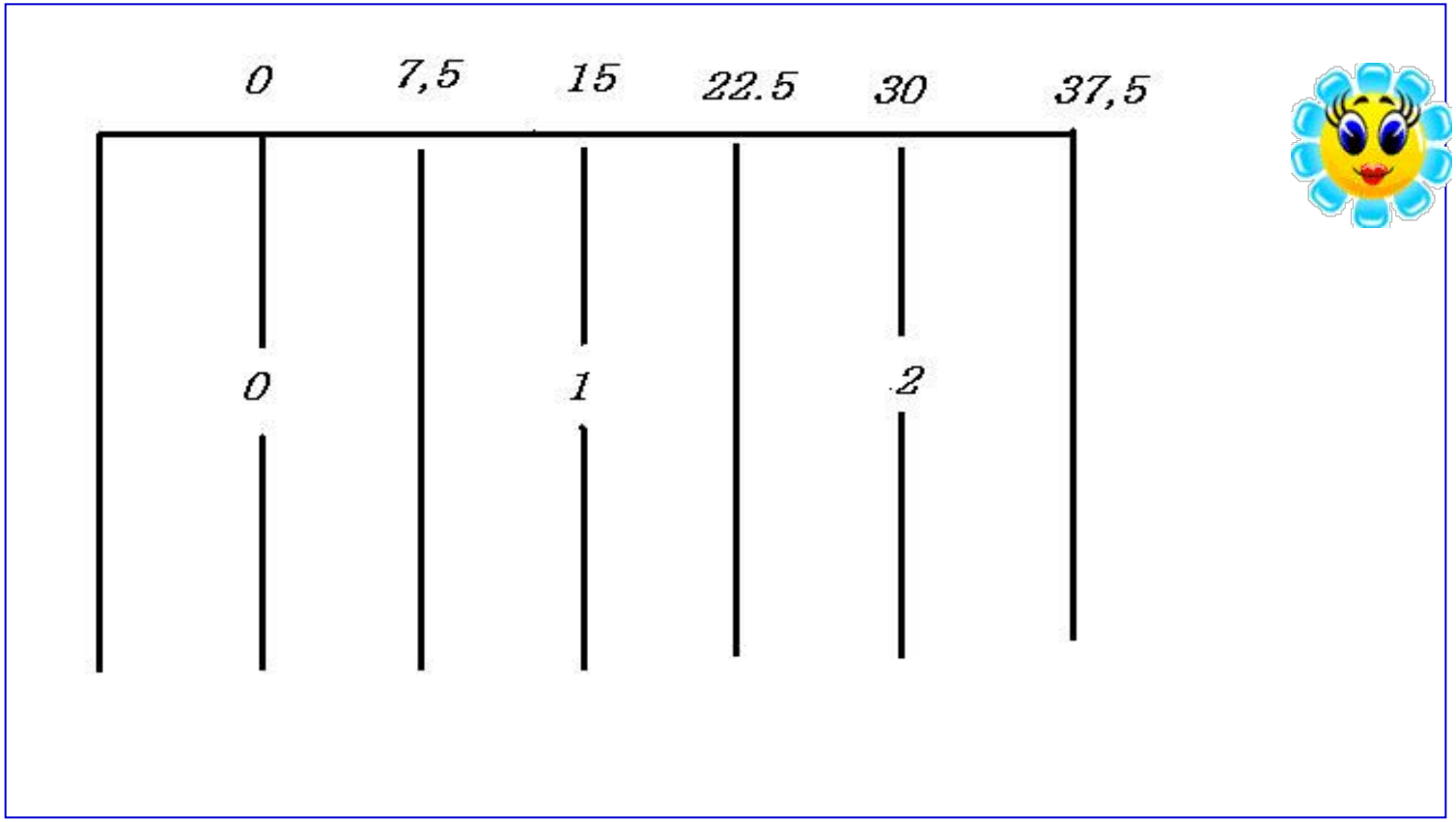

В пределах пояса условились считать время по тому меридиану, который проходит посередине

В каких часовых поясах лежит Казахстан?

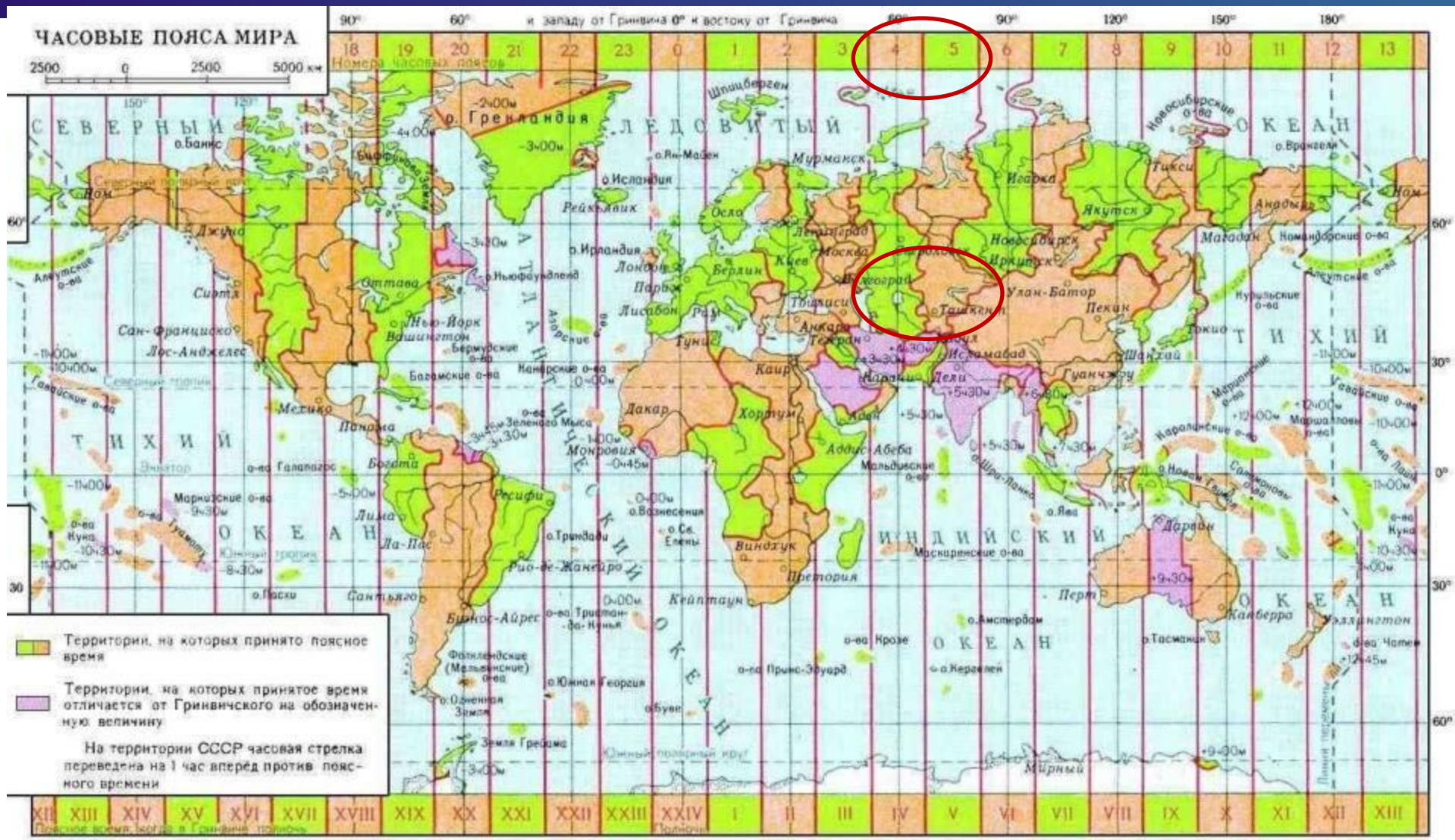

Казахстан лежит в 4 и 5 часовых поясах

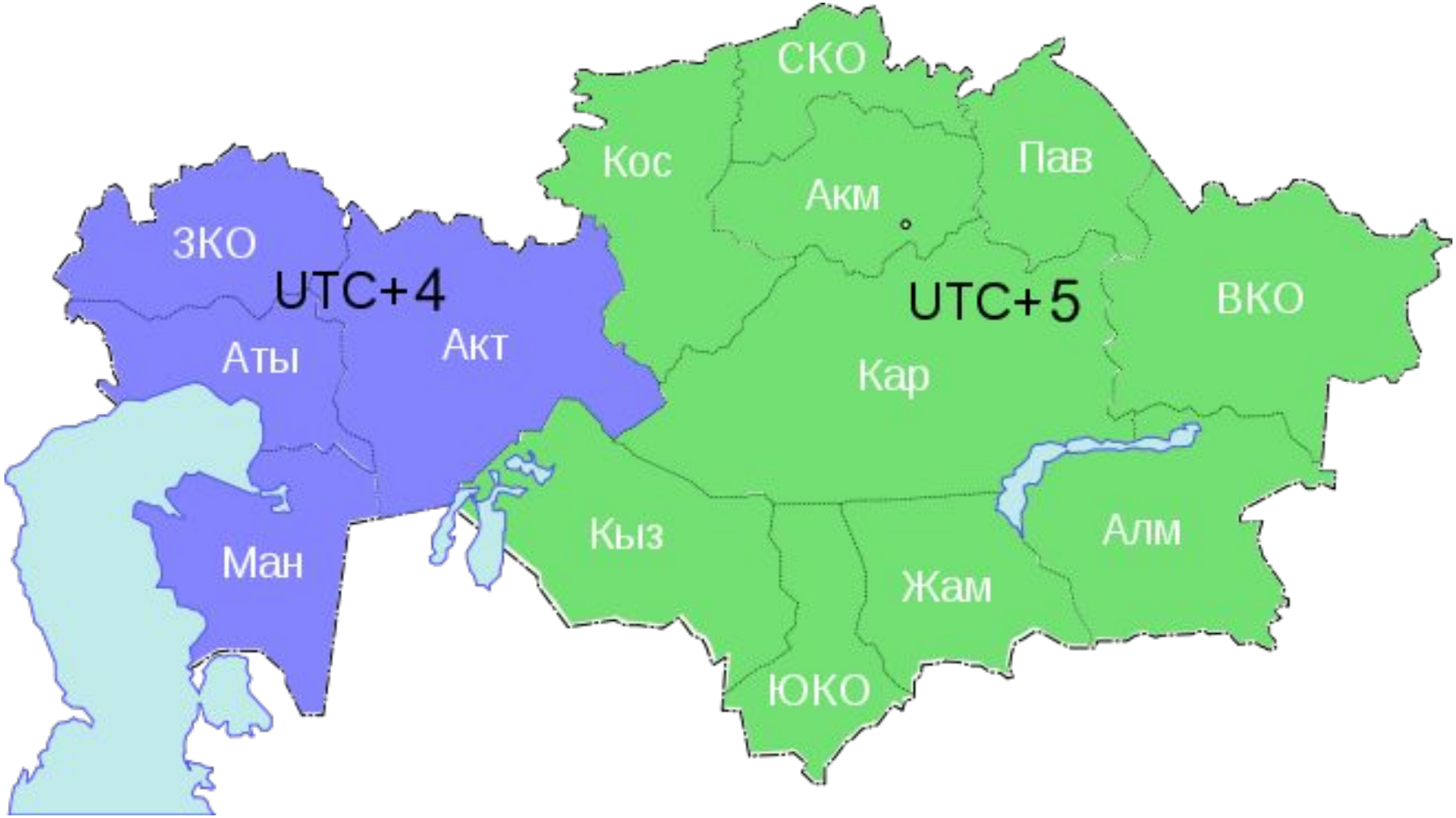

Линия перемены дат - 180°

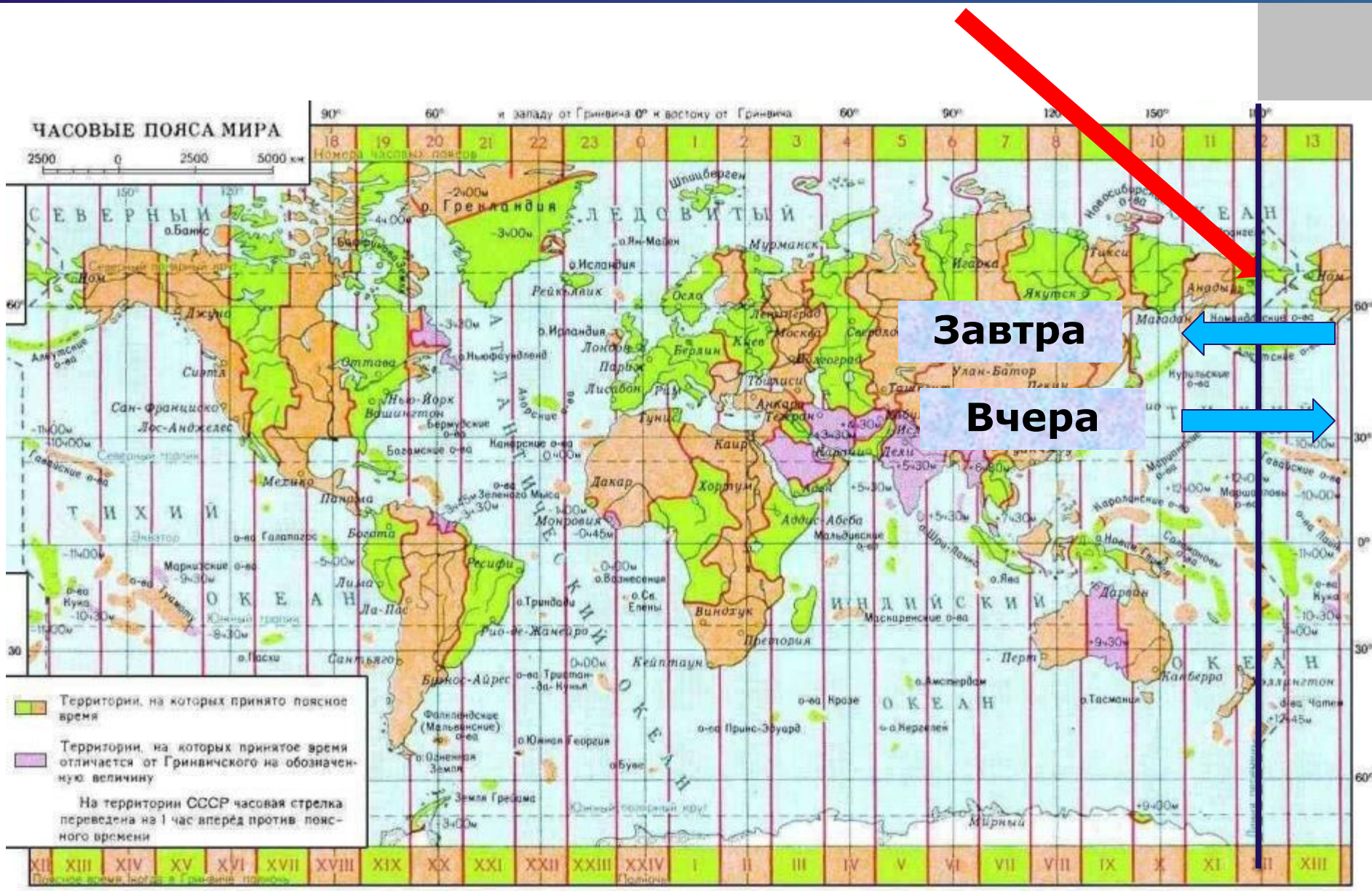

Декретное время

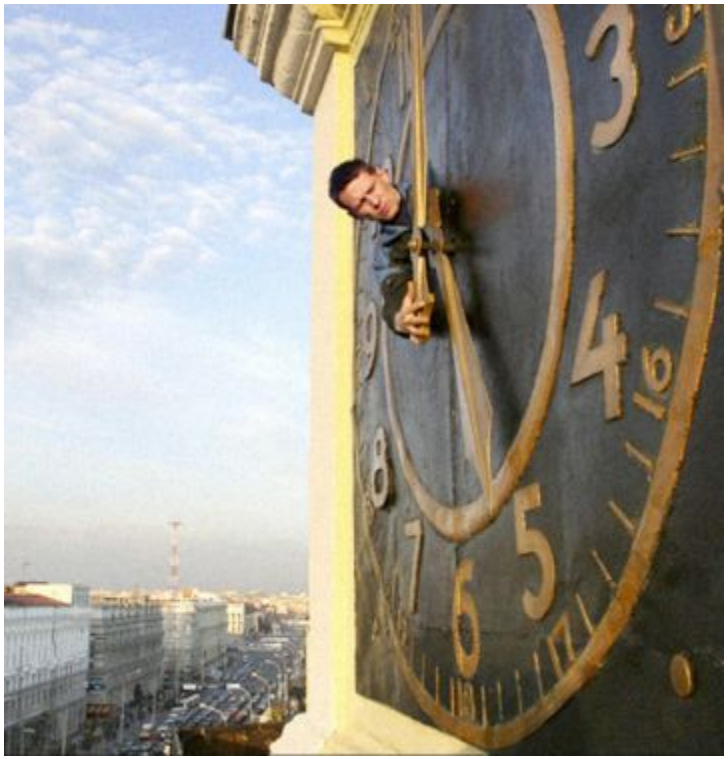

Поясное + 1 час.

(Декретом Совета Народных Комиссаров СССР с 1930).

Дополните предложения

- **Местное время – это время в пределах …**
- **Земной шар разделен на … часовых пояса.**
- **180º меридиан является линией …**
- **На территории Казахстана … часовых поясов.**
- **Границы часовых поясов в большей степени совпадают с направлением меридианов в …**
- **На территории Казахстана Новый год можно встретить … раз.**
- **Одинаковое время в пределах часового пояса называется …**
- **При движении с запада на восток в каждом часовом поясе время прибавляется на …**

Дополните предложения

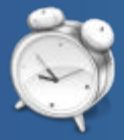

- **При движении с востока на запад в каждом часовом поясе время убывает на …**
- **Декретное время было принято в …**
- **При перелете из 2 часового пояса в шестой стрелку часов надо перевести на … делений.**
- **За один час Земля вокруг своей оси поворачивается на …**
- **Город Костанай расположен в … часовом поясе.**
- **При перелете из Новосибирска в Астану стрелки часов надо перевести …**

Дополните предложения

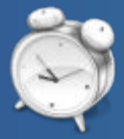

- **Если пересекать линию перемены дат с востока на запад, то сутки …**
- **Если пересекать линию перемены дат с запада на восток, то сутки …**
- **Отсчет времени во всем мире начинается с … меридиана.**
- **Разница во времени между Москвой и Костанаем составляет …**
- **Разница во времени между Гринвичем и Астаной составляет …**

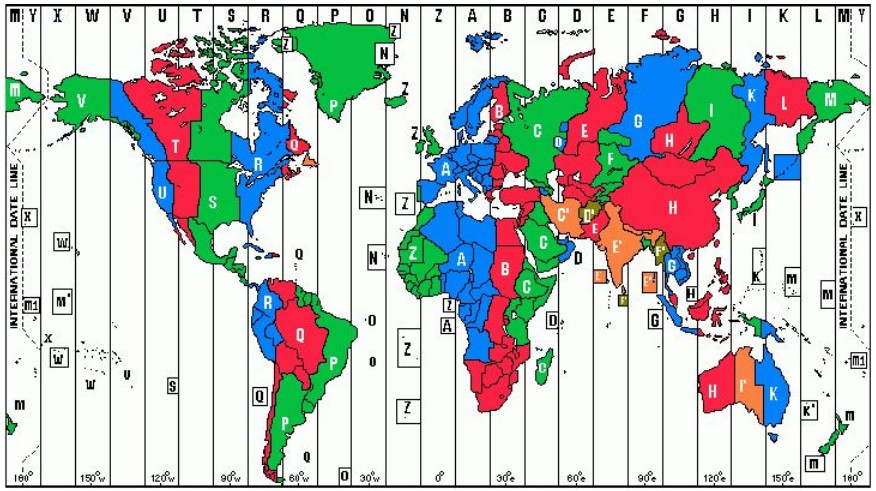

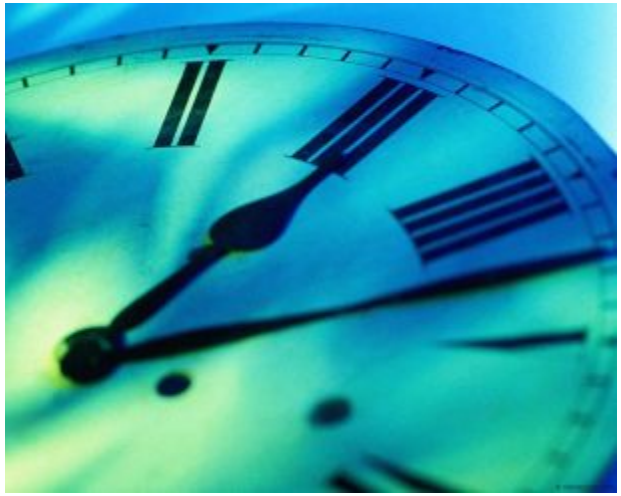

На двадцать четыре пояса разделена планета.
На двадцать четыре пояса, а для чего все это?

А это для того, как раз,
Чтоб мы легко могли
Узнать, который час сейчас
В любом конце Земли.

Домашнее задание

- **§ 4**
- **Решите задачу:**
  Определите, когда по московскому времени должен совершить посадку в Москве (II часовой пояс) самолёт, вылетевший из Читы (VIII часовой пояс) в 7 часов по местному времени, если расчётное время полёта составляет 8 часов. Решение обоснуйте.

- **Составить задачу на определение поясного времени**

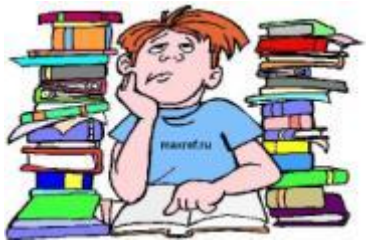

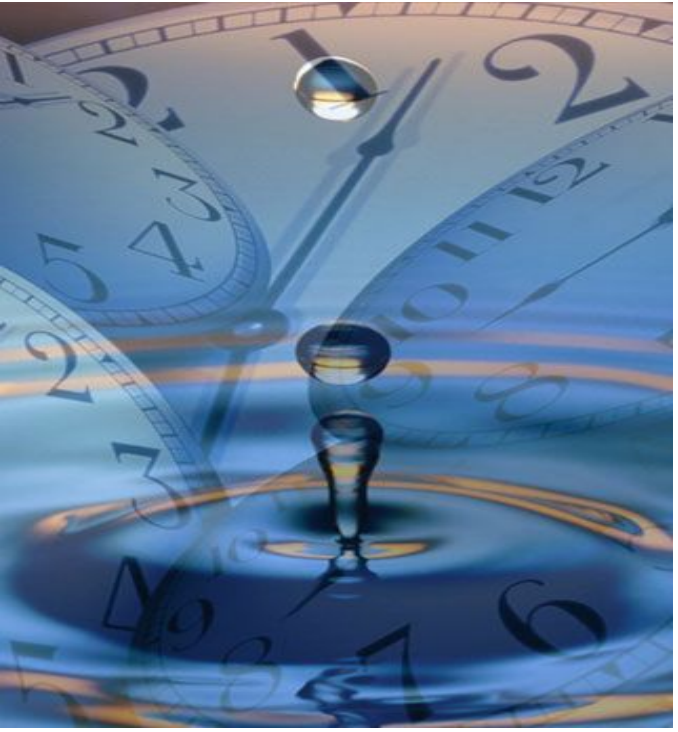

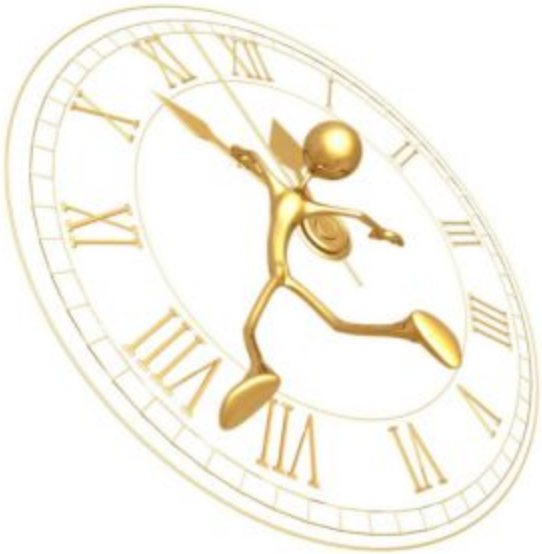

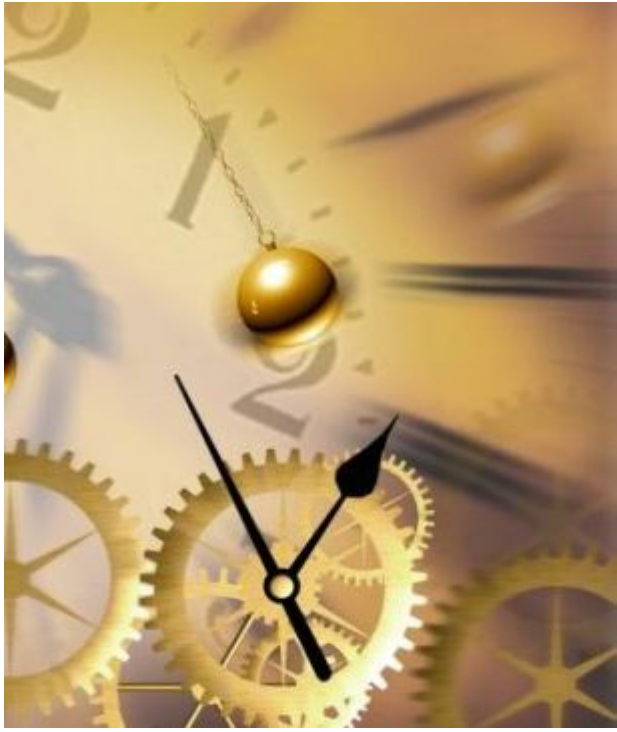

Спасибо за урок!