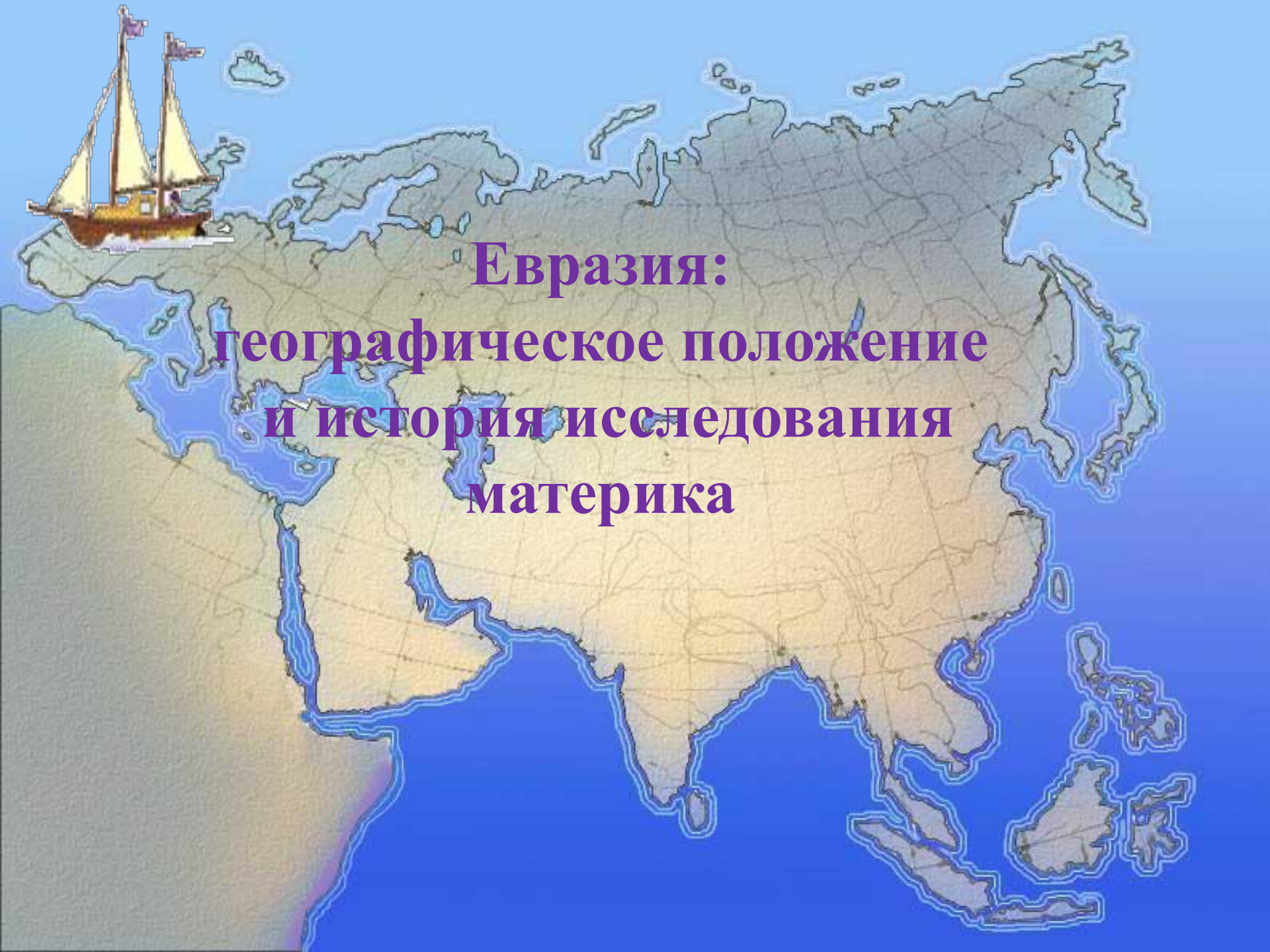

Евразия: географическое положение и история исследования материка

Цель:

- **Определить географическое положение материка, познакомиться с историей исследования материка.**

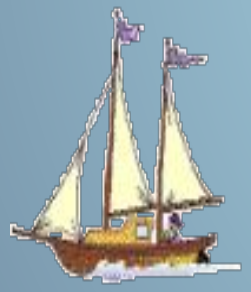

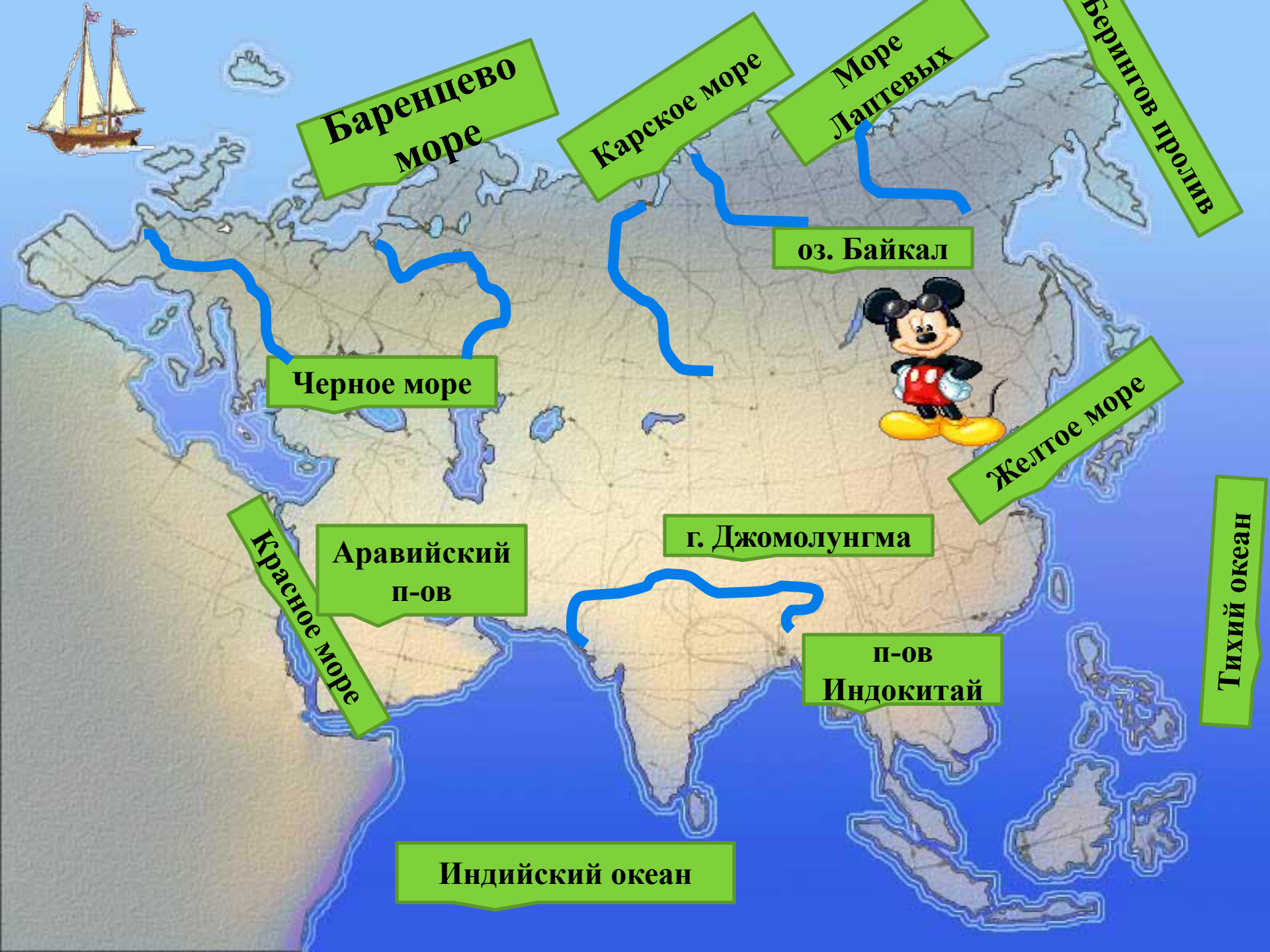
Баренцево море
Карское море
Море Лаптевых
Беринтов пролив
оз. Байкал
Черное море
Желтое море
Красное море
Аравийский п-ов
г. Джомолунгма
п-ов Индокитай
Тихий океан
Индийский океан

S= 56, 2 млн. км²

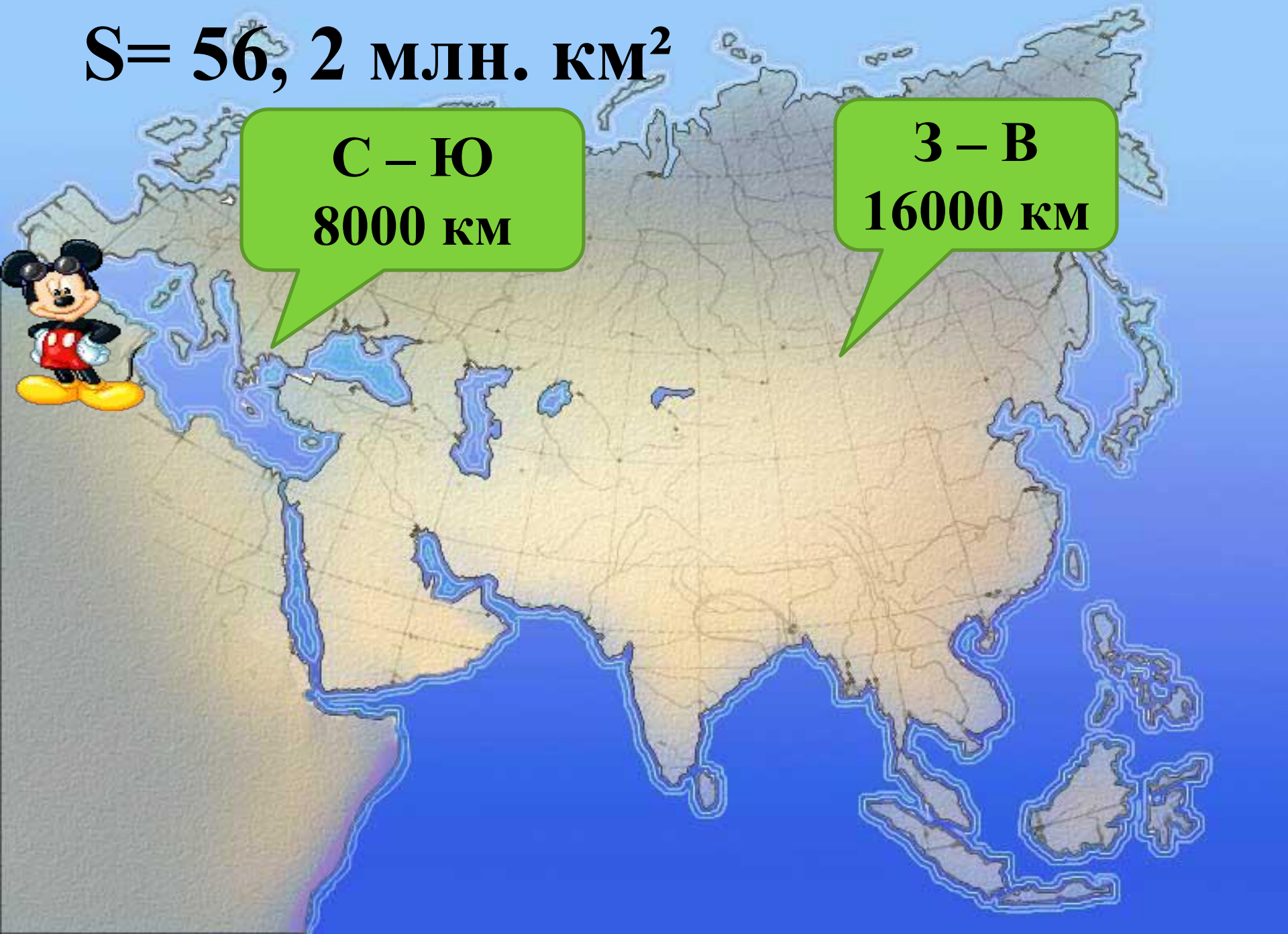

План описания географического положения материка

1. Определите, как расположен материк относительно экватора, тропиков (полярных кругов) и нулевого меридиана.
2. Найдите крайние точки материка. Определите их координаты.
3. В каких климатических поясах расположен материк.
4. Определите, какие океаны и моря омывают материк.
5. Как расположен материк относительно других материков.

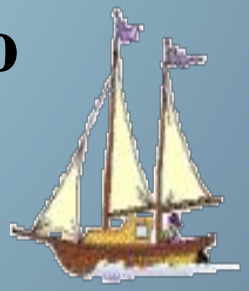

Дата	Имя ученого	
		Пр

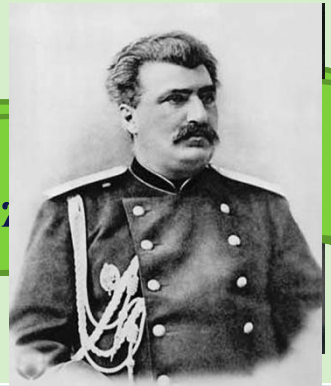

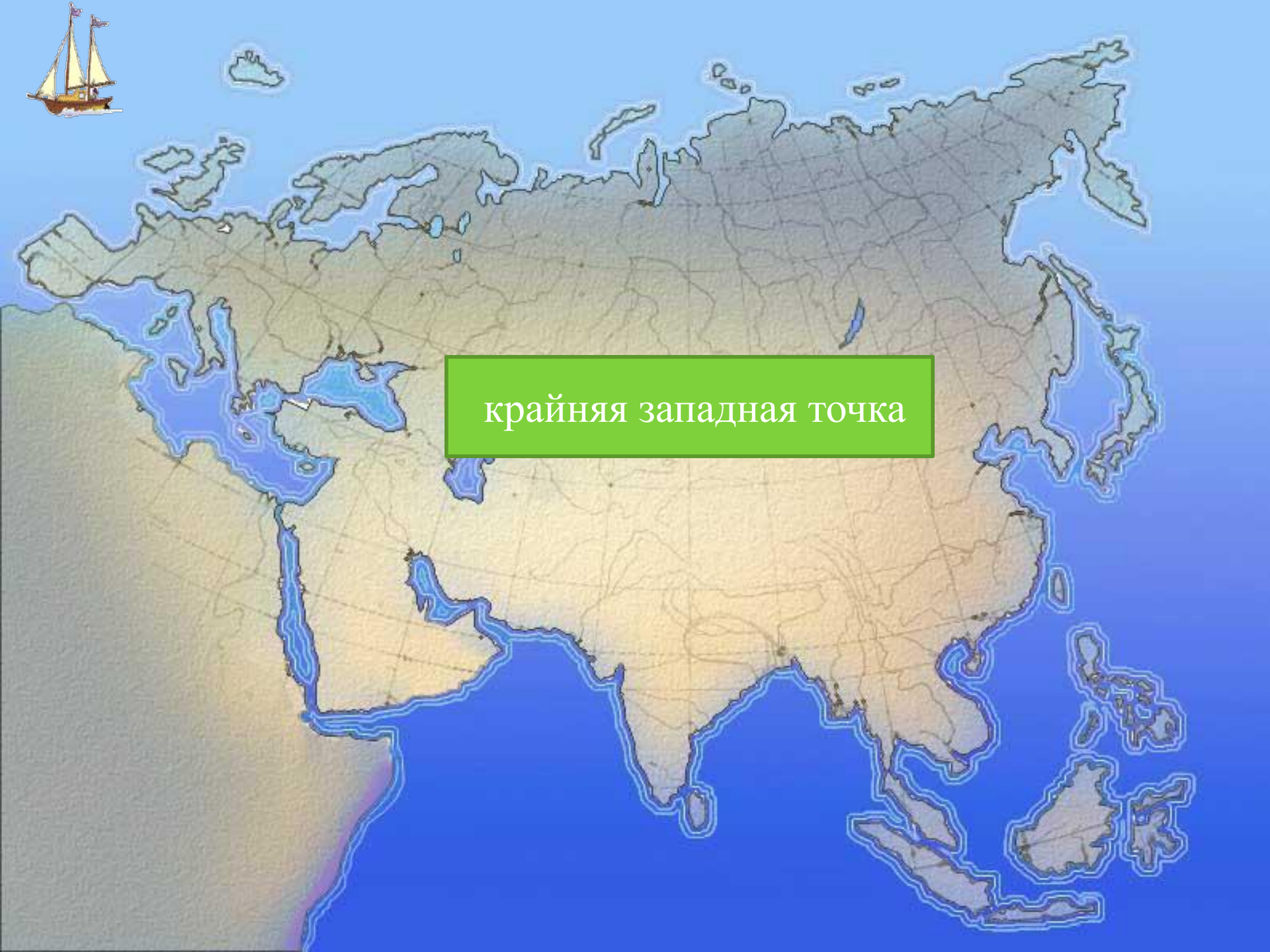
крайняя западная точка

Правильные Объекты

1. Море – Северное
2. Море – Баренцево 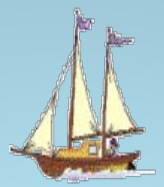
3. Остров - Новая Земля
4. Пролив – Берингов
5. Океан – Тихий
6. Полуостров – Индокитай
7. Океан – Индийский
8. Полуостров – Аравийский
9. Море – Средиземное
10. Крайняя западная точка – мыс Рока

Критерий оценивания

- 10 -9 объектов – «5»
- 8 – 7 объектов – «4»
- 6 – 5 объектов – «3»

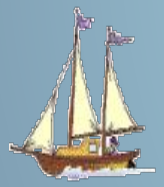

Правильные Ответы

I вариант

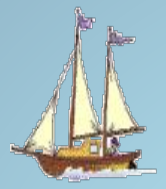

1. А
2. Г
3. Б
4. В
5. А – 3

   Б – 2

   В – 1,

II вариант

1. Г
2. А
3. Белое, Красное, Желтое, Черное
4. В
5. А – 3

   Б – 2

   В – 1

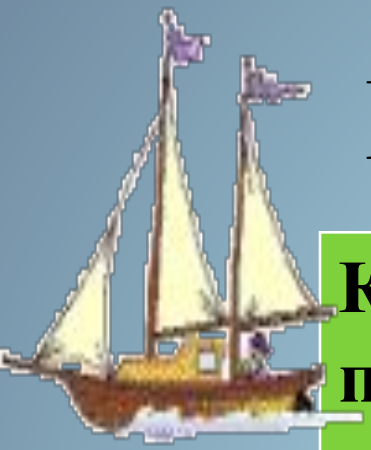

Критерий оценивания

Кол – во правильных ответов	Оценка
5	5
4	4
3	3

Домашнее задание:

<u>Всем:</u>

с. 134 – 135 прочитать

<u>По желанию:</u>

Составить экскурсию по материку Евразия.

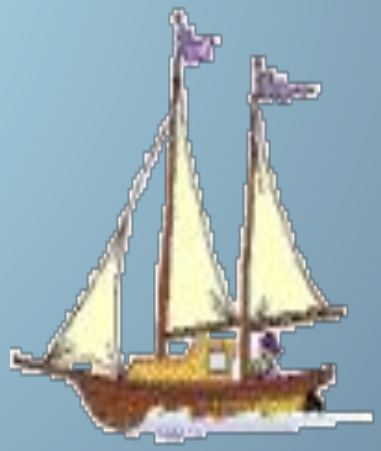

Ответьте на вопросы:

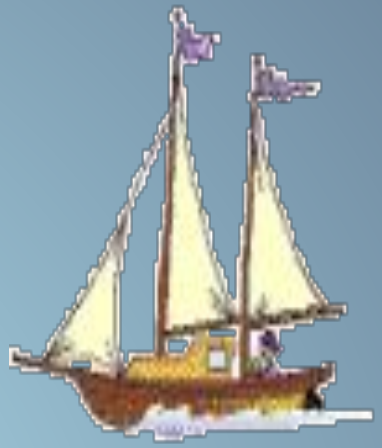

- Что было главным на уроке?
- Что нового узнали на уроке?
- Что вызвало наибольшее затруднения: работа с контурной картой, тест, работа по заданиям?