Общая характеристика развитых стран

Кожахметова Ж.Б.
учитель географии сш.
№40 г.Петропавловска

семерку»

- США
- Япония
- ФРГ
- Великобритания
- Франция
- Италия
- Канада

на группы

1. Уровень экономического развития
2. Социальная структура хозяйства
3. Тип совершенствования национальной экономики
4. Характер и степень внешнеторговых связей

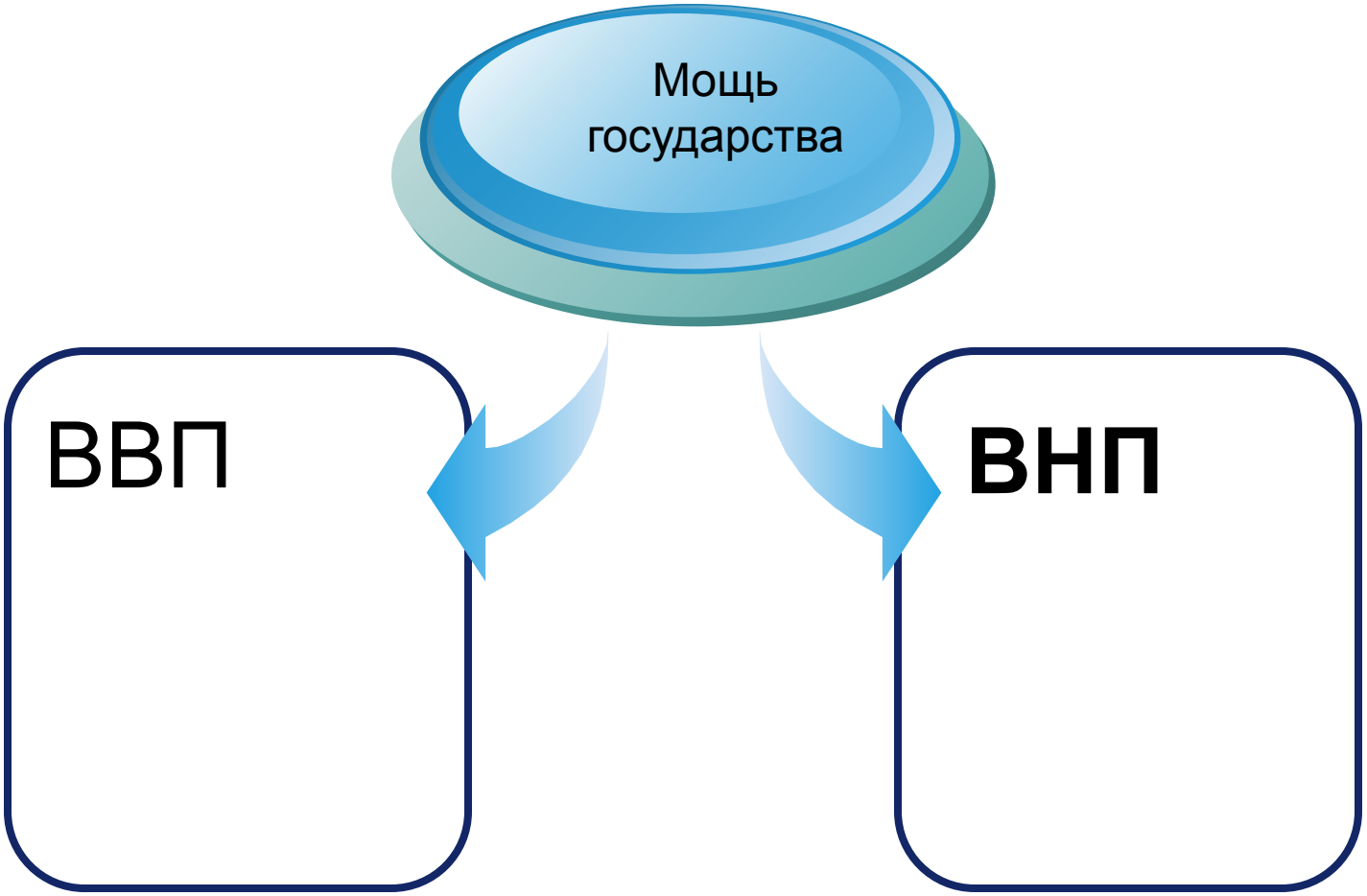
Мощь государства
ВВП
ВНП

Валовой внутренний продукт(ВВП)на душу населения . ВВП-это суммарная стоимость всех потребительских товаров ,оказываемых услуг и совокупного капитала на территории данной страны.

- ВНП-валовой национальный продукт. Инвестиции иностранных компаний,их доход,вывезенный за рубеж,заработная плата иностранных рабочих,не принимаемых при расчете ВВП(ВНП низкий в Сингапуре,Южной Корее,на Тайване и в Малайзии)

- В высокоразвитых странах в этих двух цифрах нет большой разницы.

Доиндустриальное развитие

Индустриальное развитие

Постиндустриальное развитие

Ступени развития мирового хозяйства

- Нулевой цикл-развитие мануфактуры и ремесел
- Начальный цикл период первой промышленной революции - текстильная промышленность
- Второй цикл – текстильная пром-ть, переработка черных металлов
- Третий цикл период третьей промышленной революции– металлургия , химическая пром-ть , тяжелое машиностроение

- Четвертый цикл – электротехника, автомобилестроение
- Пятый цикл – начало третьей промышленной революции,получили развитие электроника,лазерная техника,биотехнология.

- Откройте учебники на стр.11 табл.1. Сделаем вывод.

- Вывод:Западная Европа опережает Восточную Европу и Россию на один цикличный период.

- Мировое хозяйство , в свою очередь состоит из национальных экономик отдельных стран и состовлящих их отраслей.

Мировое хозяйство

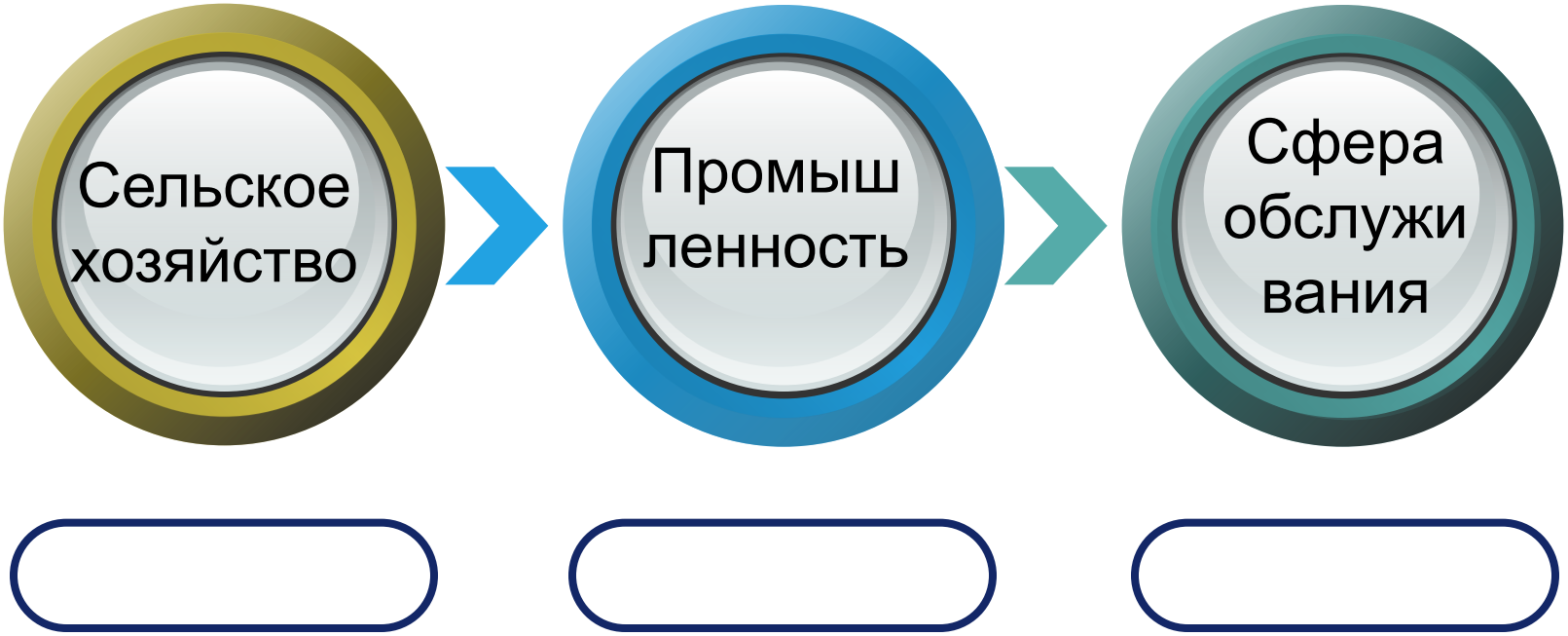

Работа с учебником

- Рассмотрим рис.1
- Таблица 2

Аноморфоз

- Это когда контуры изображенных на карте территорий , хотя и фиксируют географическое положение этих стран, но не показывает размеры их площади, наоборот,показатели,обозначенные на карте,связываются с определенными величинами взятой территории.Рис.2 показана площадь терр.стран Америки в соответствии с объемом производимого ВВП и числ.нас-я

Мировые цивилизации

- Западноатлантическая
- Латиноамериканская
- Славяно-православная
- Мусульманский мир
- Потенциальная африканская
- Западный фрагмент
- Индуистская
- Конфуцианская
- Японская

Задание на дом!

Прочитать параграф 2,ответить на вопросы на стр.14