Урок по теме:

План местности в 6 классе

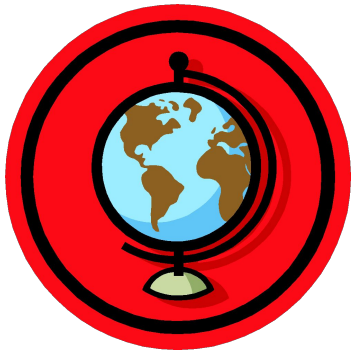

Разработка учителя географии
МОУ «ООШ с. Подсосенки»
Балаковского района
Саратовской области
Поломодовой Ольги Андреевны

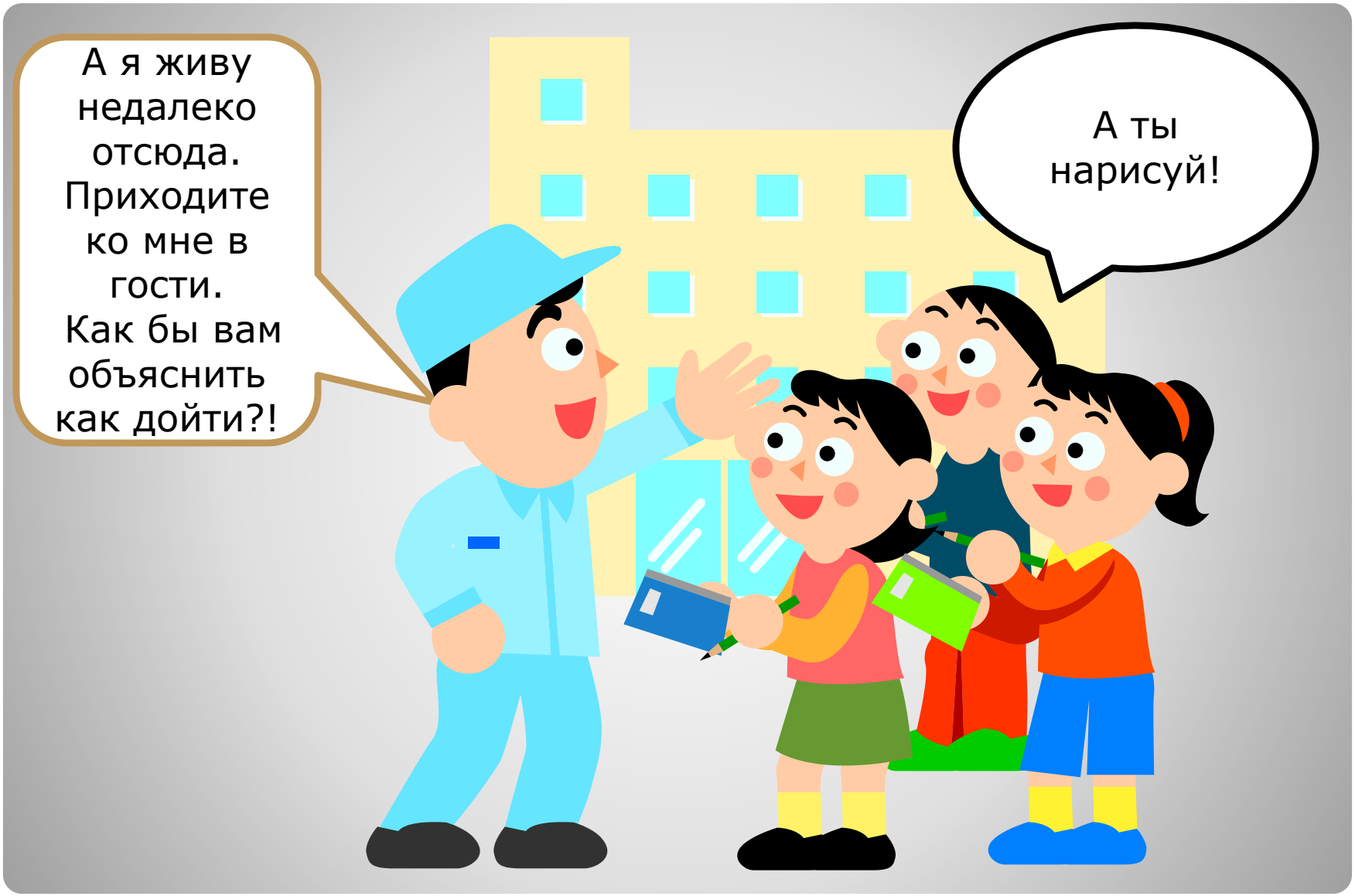
А я живу недалеко отсюда. Приходите ко мне в гости. Как бы вам объяснить как дойти?!
А ты нарисуй!

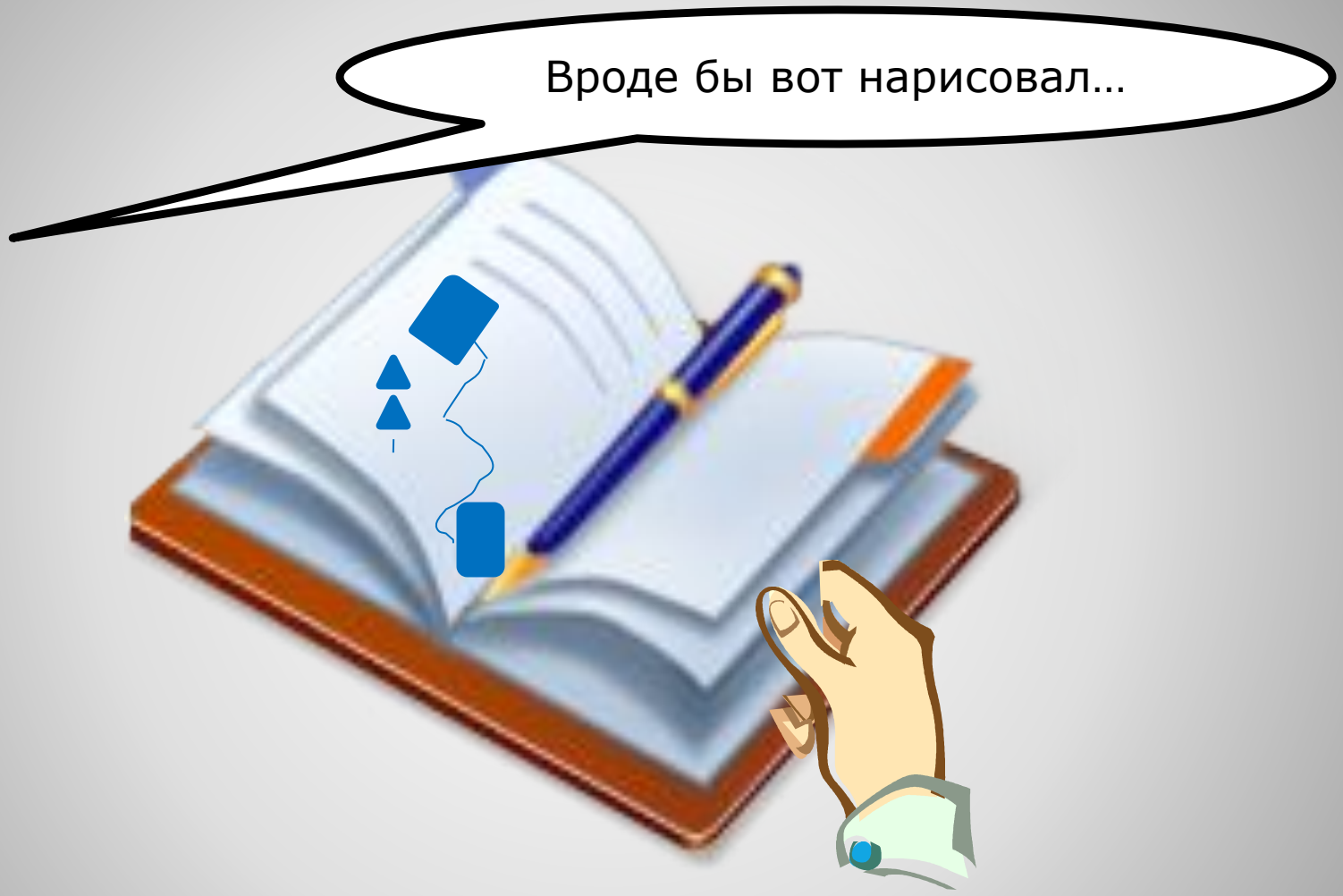
Вроде бы вот нарисовал…

Топографический план – изображение на плоскости небольшого участка земной поверхности в уменьшенном виде при помощи условных знаков.

УСЛОВНЫЕ ЗНАКИ

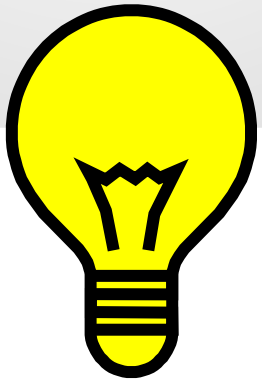

ФРУКТОВЫЕ САДЫ

КУСТАРНИК

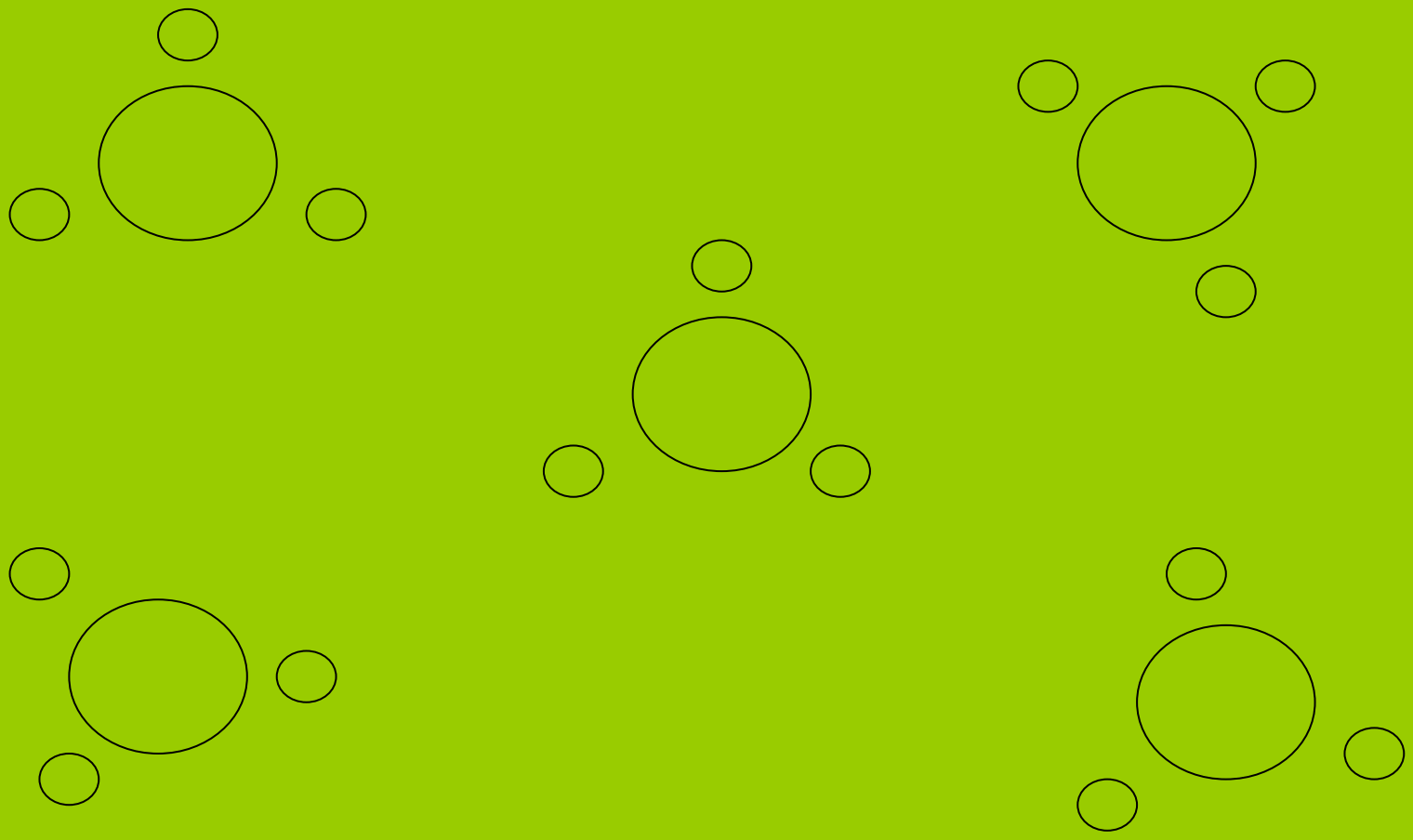

БОЛОТО

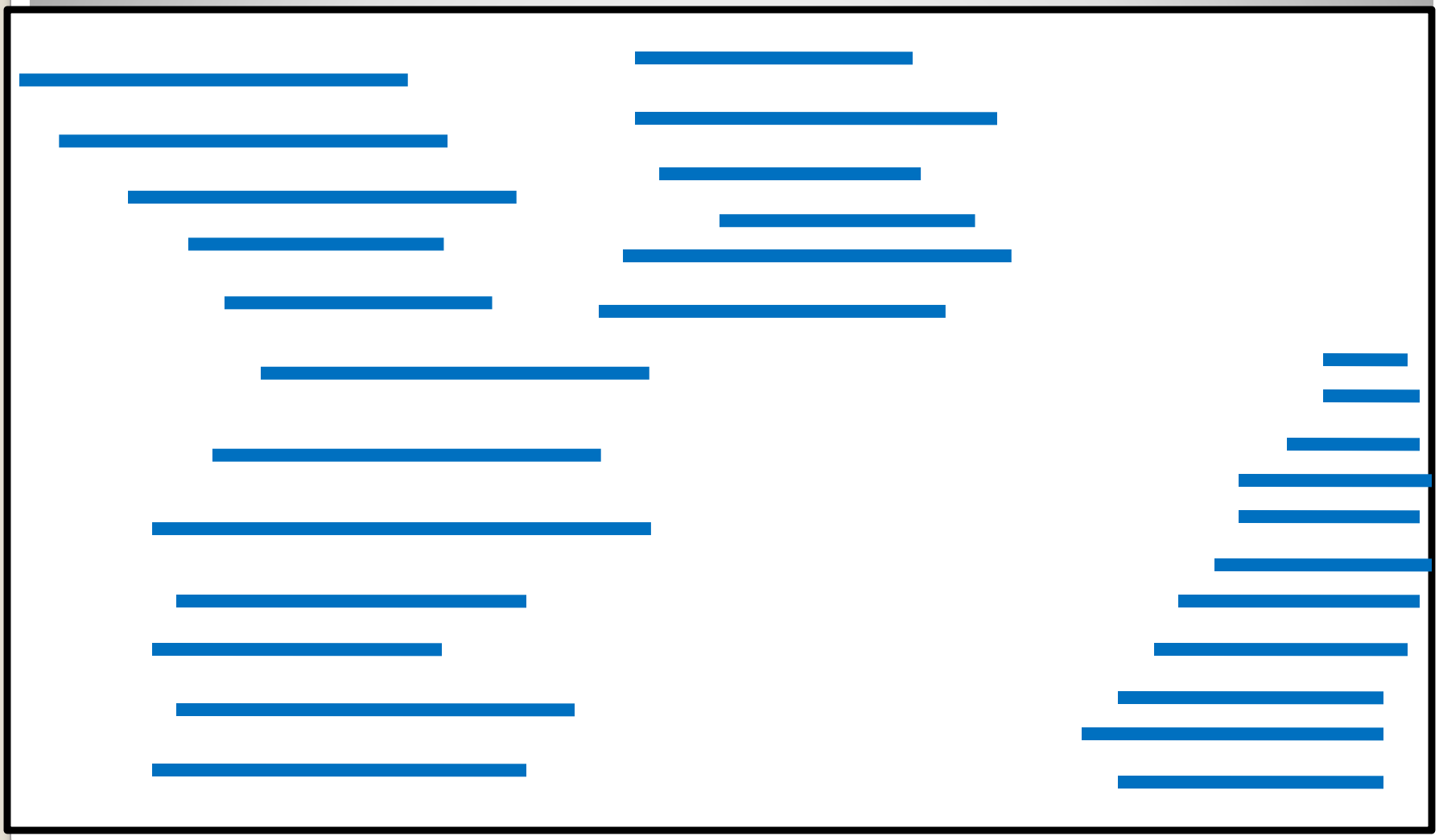

ПОЛЕВАЯ ДОРОГА,ТРОПА

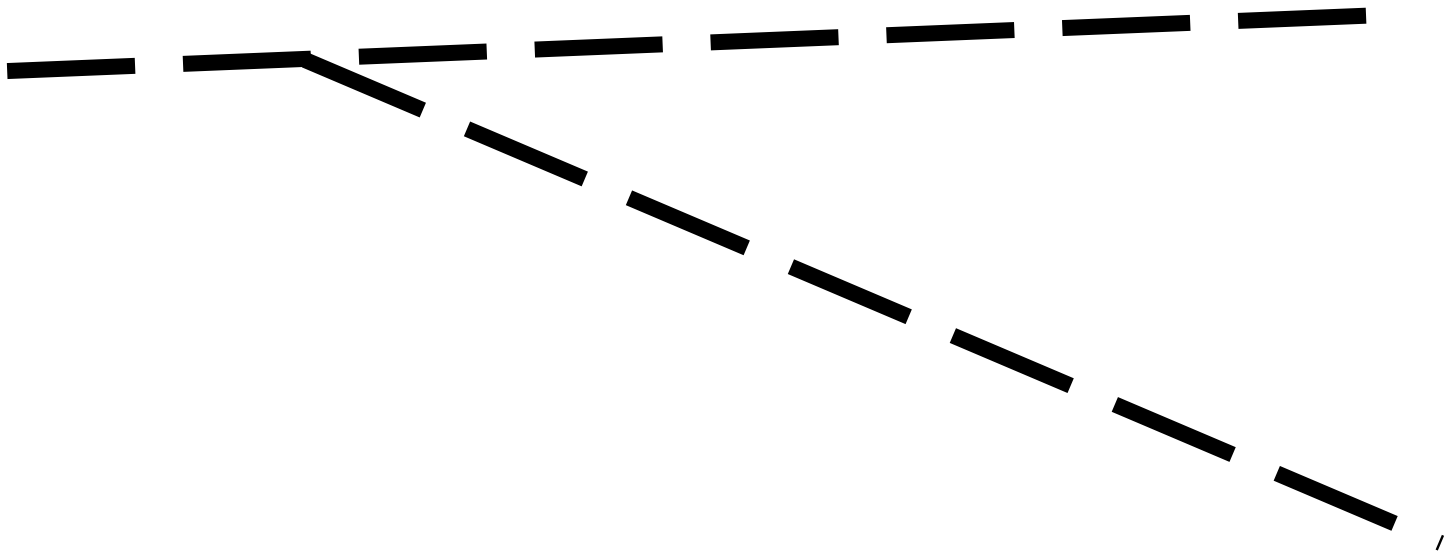

ГРУНТОВАЯ (ПРОСЕЛОЧНАЯ) ДОРОГА

ЛУГ

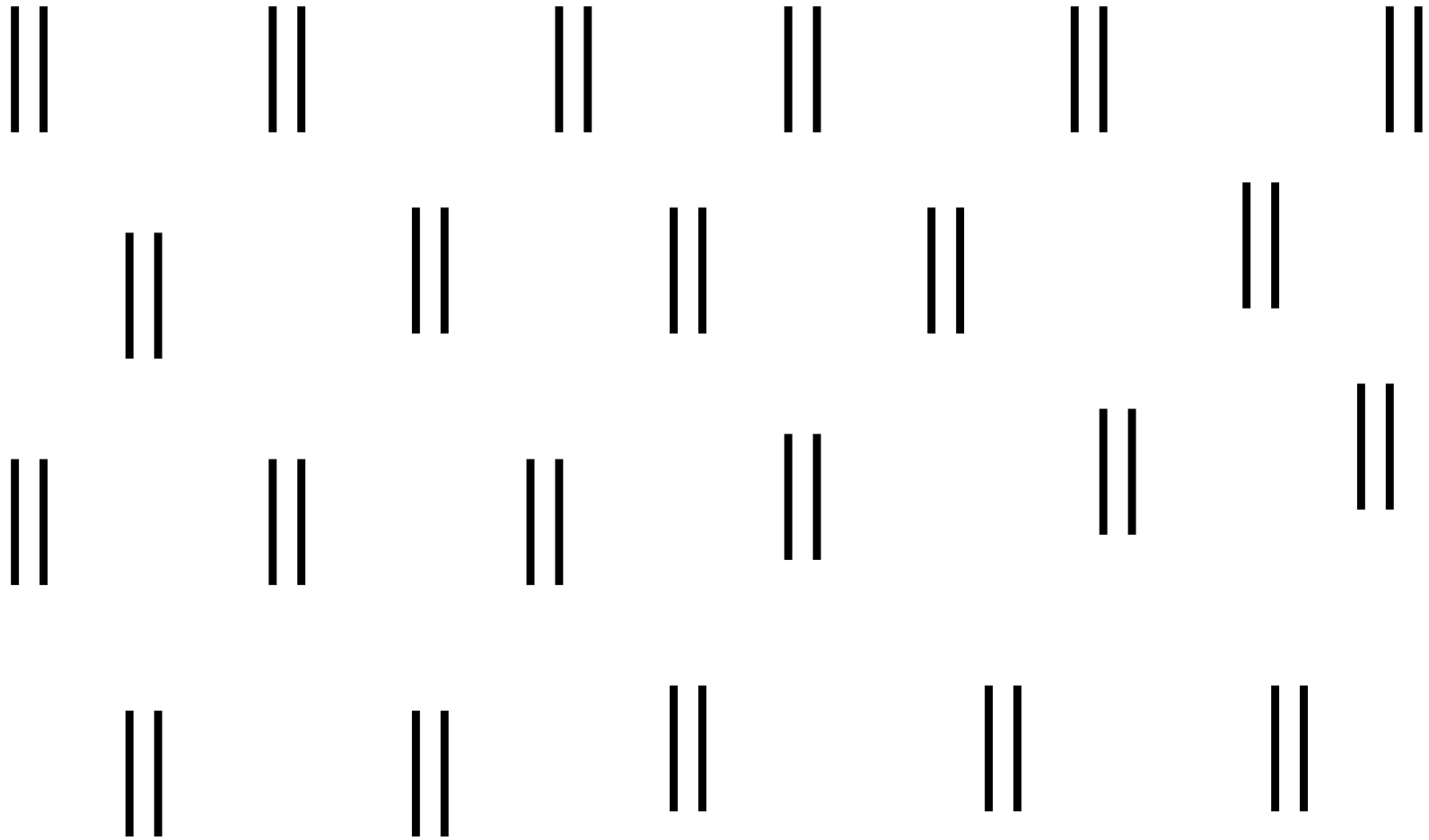

МОСТ

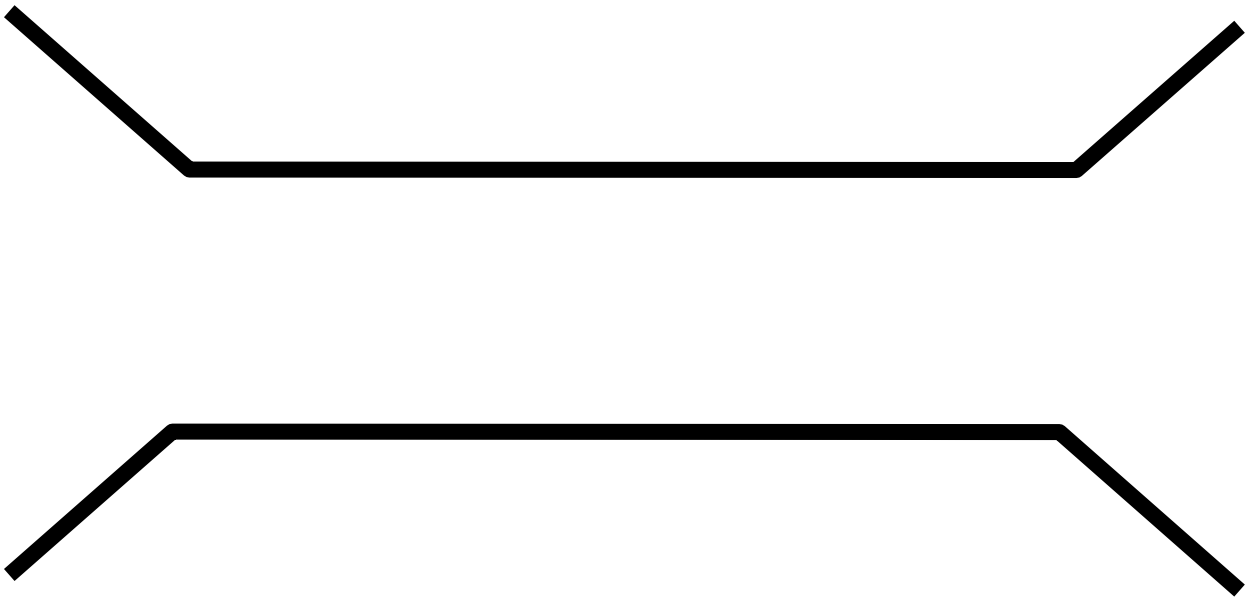

ЖЕЛЕЗНОДОРОЖНЫЙ МОСТ

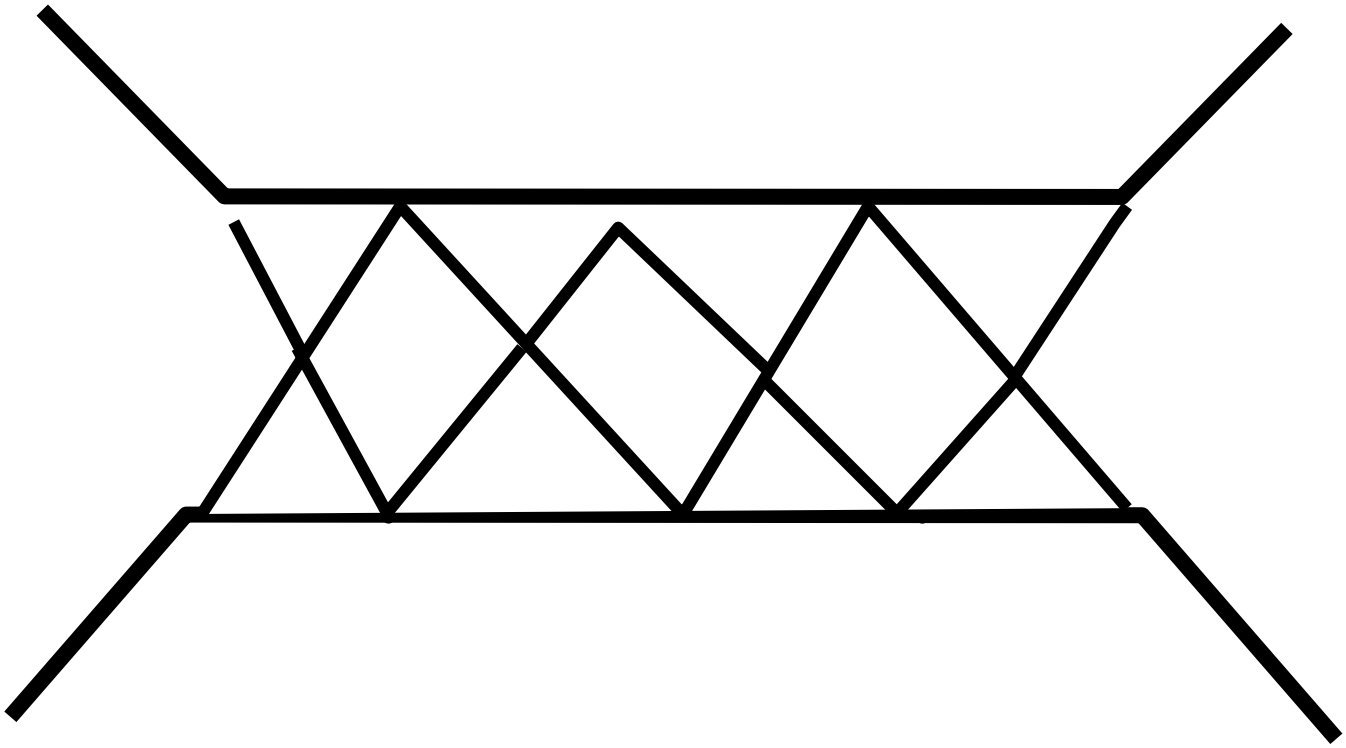

ДОМ ЛЕСНИКА

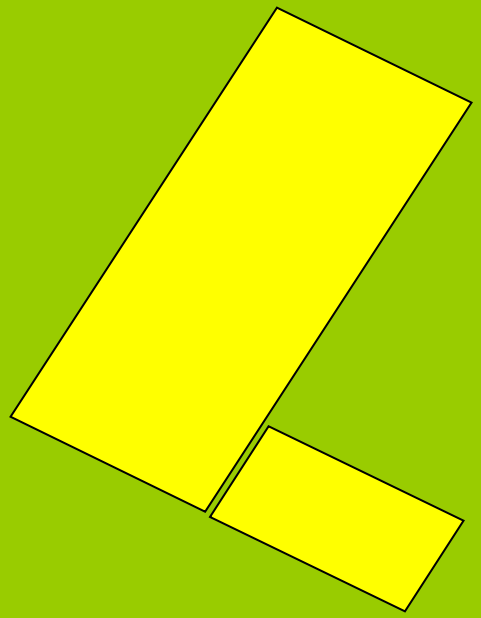

ЛИСТВЕННЫЙ ЛЕС

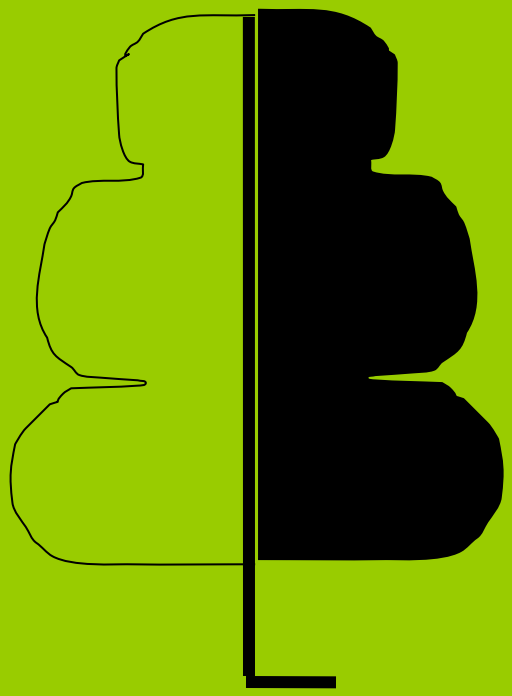

ХВОЙНЫЙ ЛЕС

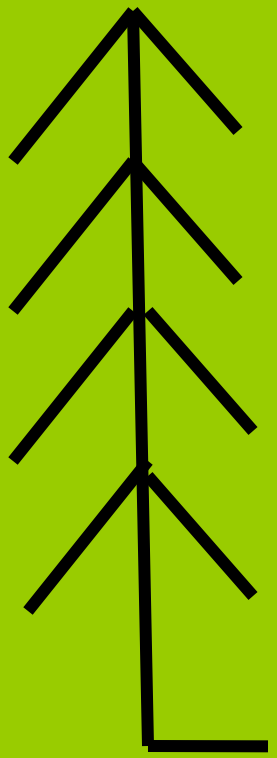

СМЕШАННЫЙ ЛЕС

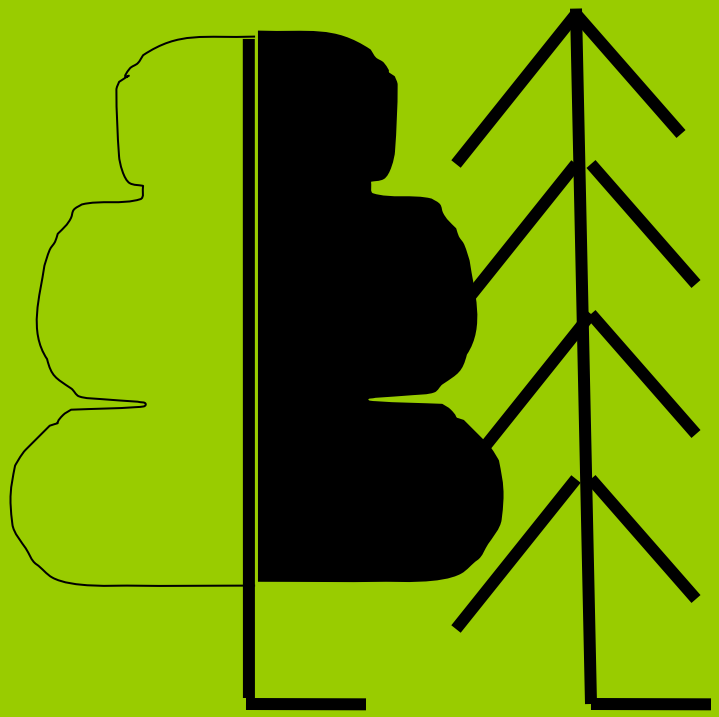

РЕКА

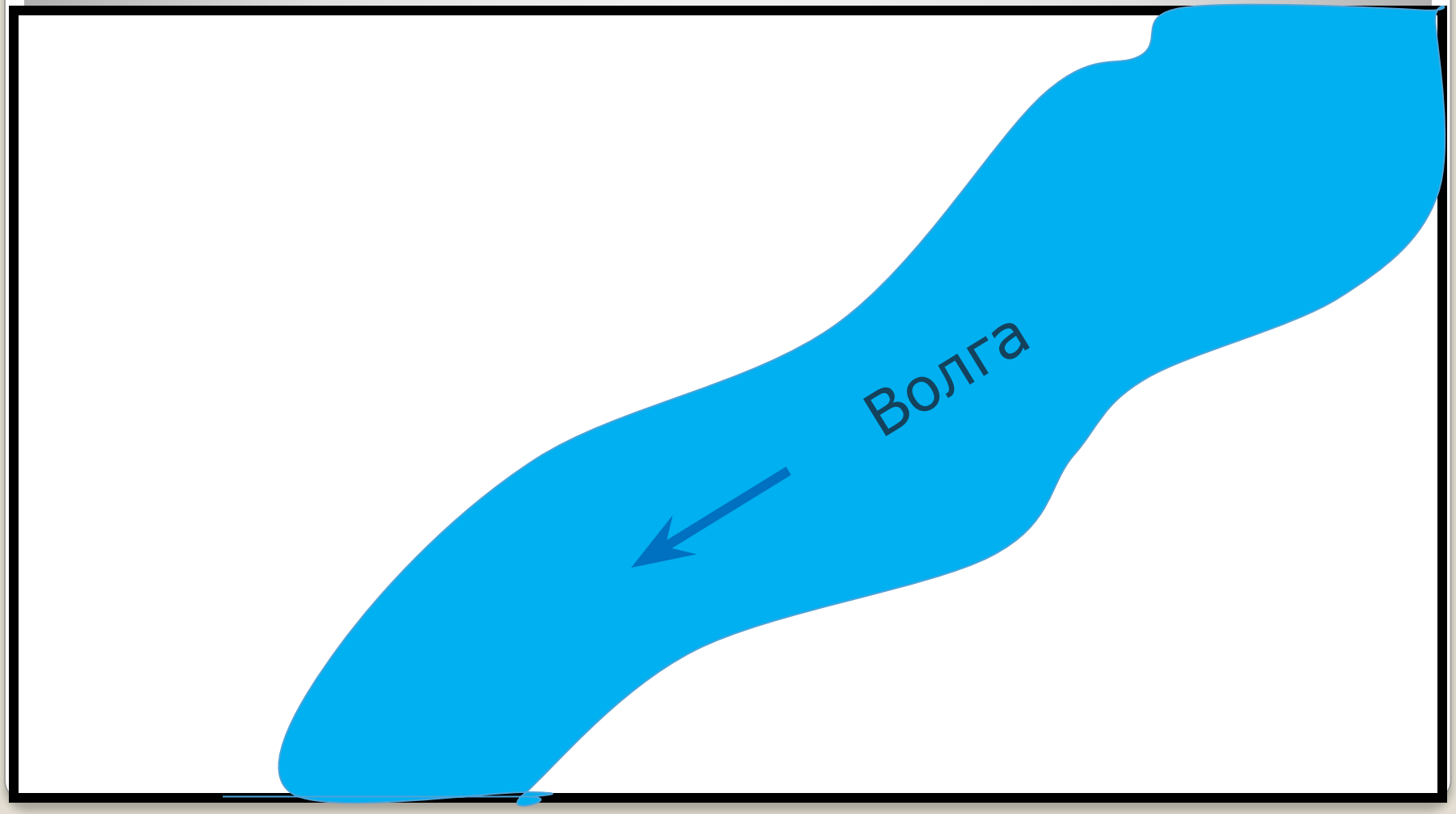

ОЗЕРО, ПРУД

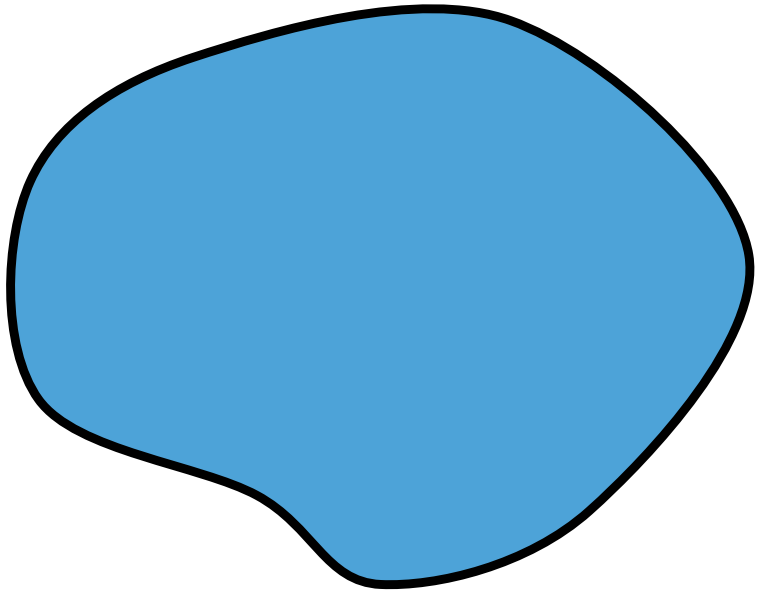

ШКОЛА (ПОСТРОЙКИ)

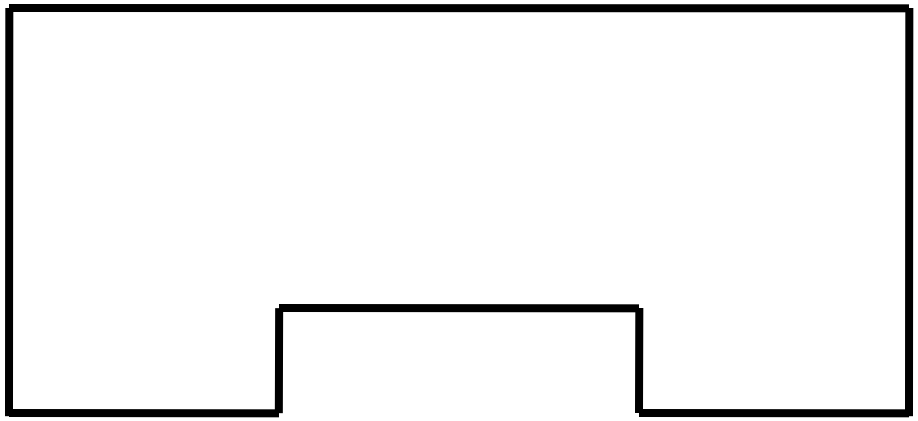

РЕКА

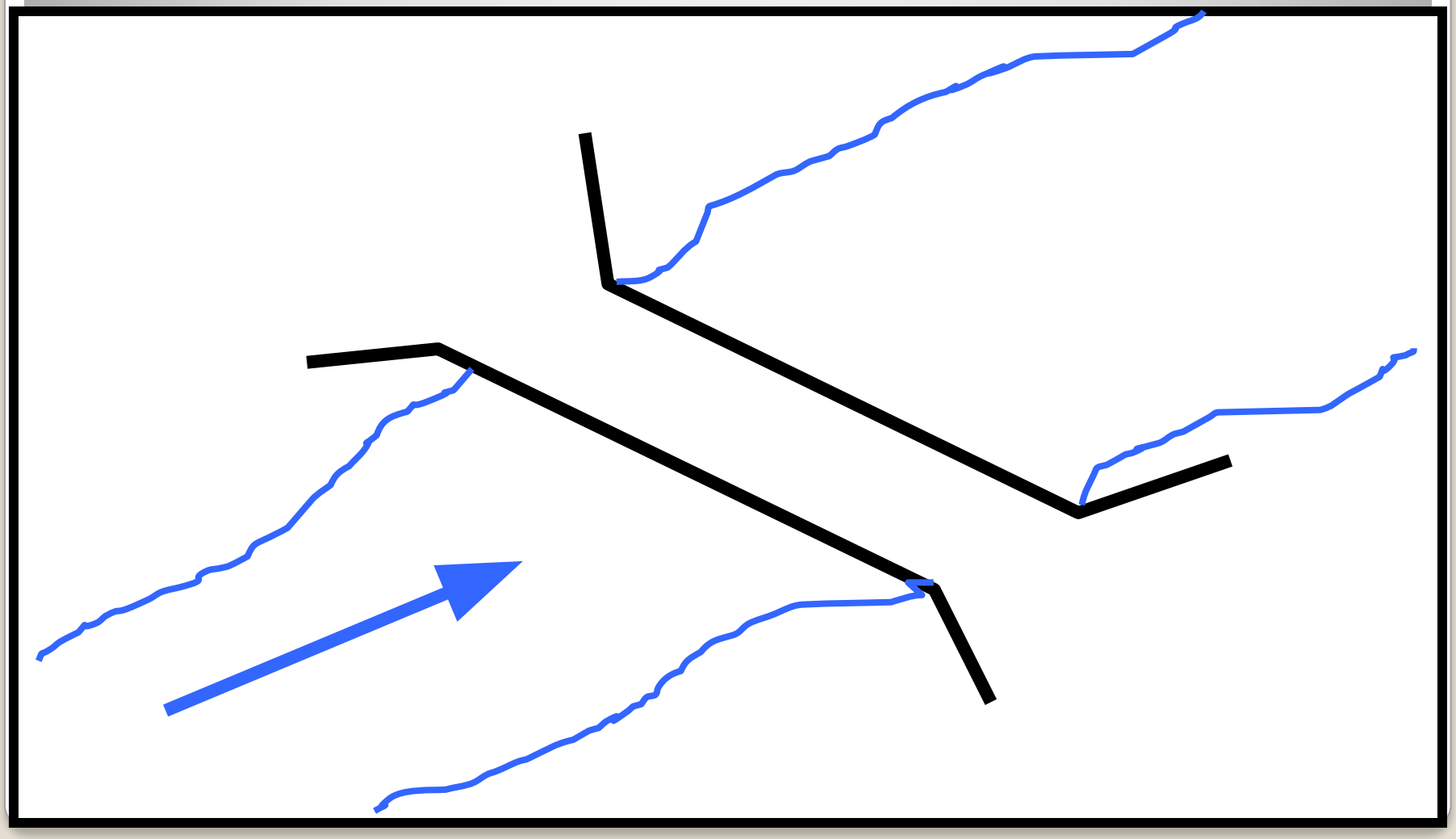

ОГОРОД	ПАШНЯ

Задание:

Откройте форзац учебника и рассмотрите топографический план:

1) Опишите как будет проходить путь от деревянного моста до сарая.
2) Опишите, что можно увидеть, проплывая по реке Нара.

Топографический диктант

Наш путь шел от

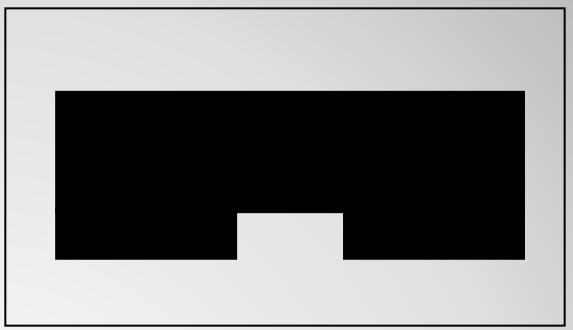

по

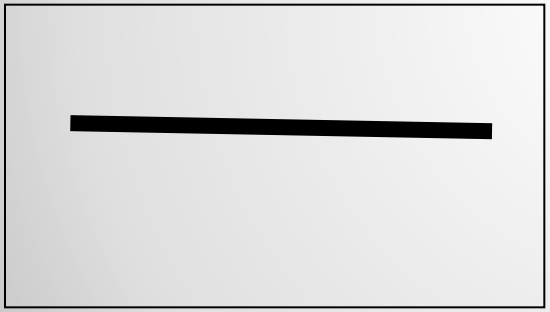

до

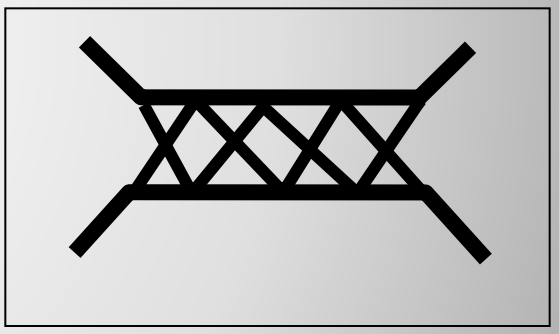

а затем по

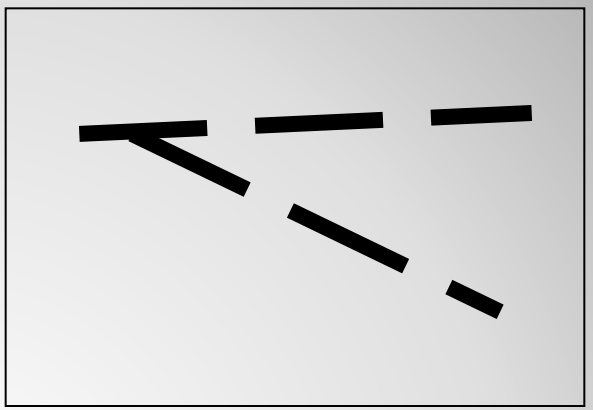

мы вышли к

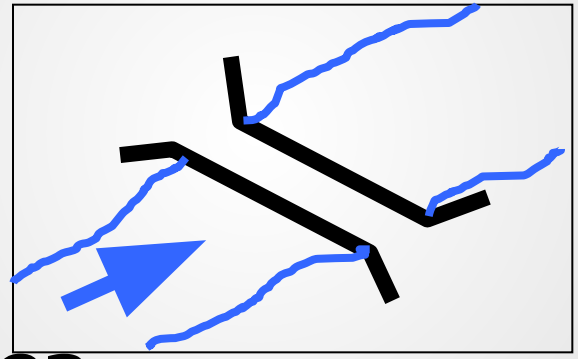

перейдя через

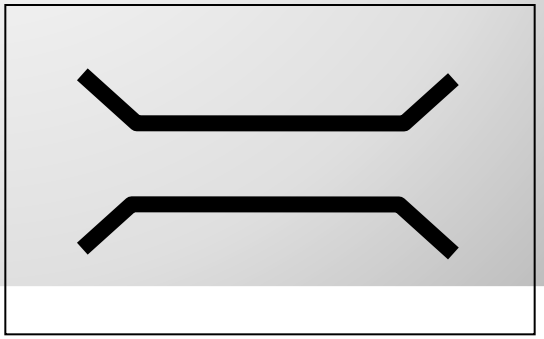

мы двигались по

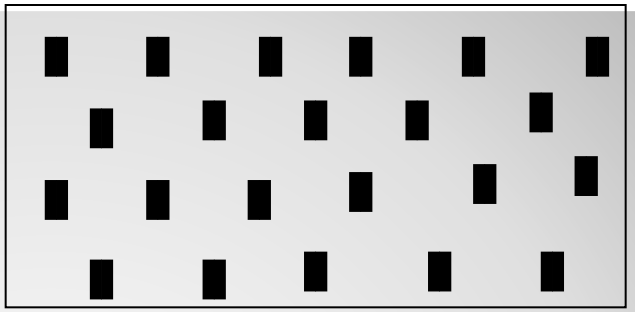

где нам встретились

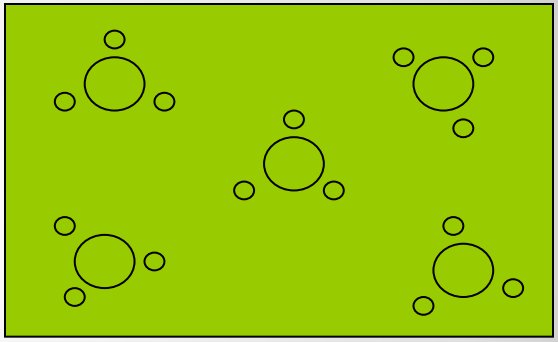

Затем вышли к

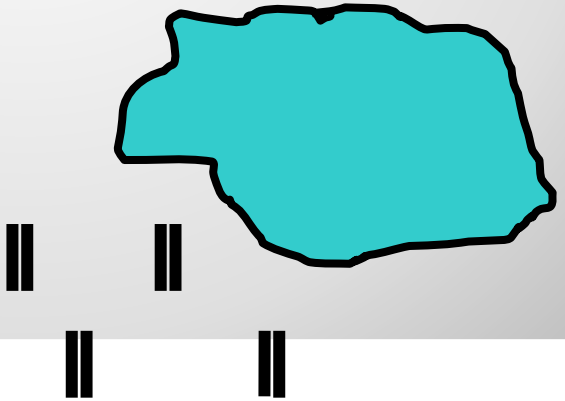

К вечеру мы вошли в

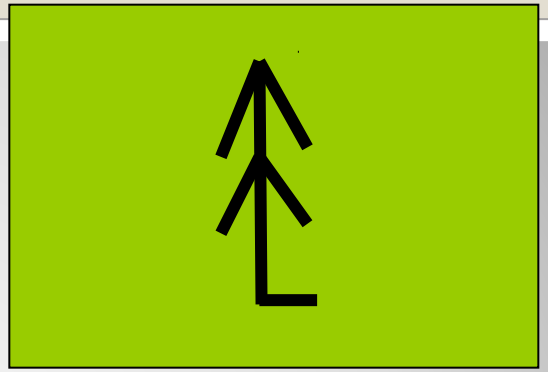

Прошли 2 км по

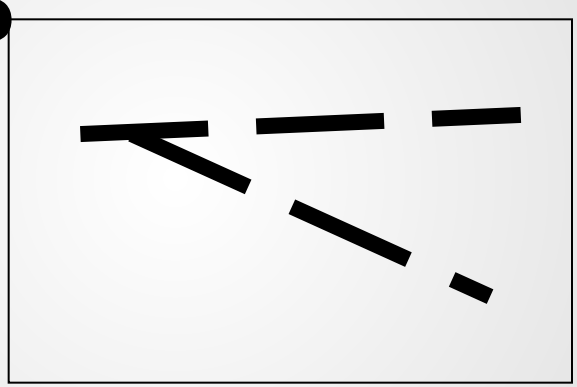

И у

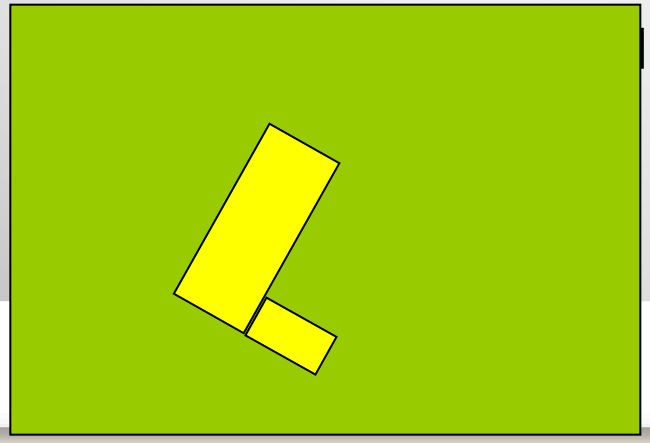

1. Школа
2. Грунтовая дорога
3. Железнодорожный мост
4. Лесная дорога
5. Река, направление течения, мост деревянный
6. Деревянный мост
7. Луг
8. Кустарник
9. Озеро, луг
10. Хвойный лес
11. Лесная дорога
12. Дом лесника

Проверь себя

- Подведем итоги:
- 1) В каком случае и кому будет удобно пользоваться топографическим планом?
- 2) Какие условные знаки надо использовать для изображения местности вокруг нашей школы?

- Домашнее задание:
- § 4 , читать
- Нарисовать примерный план пути от школы до озера села Подсосенки.