Тема урока:

РЕКИ

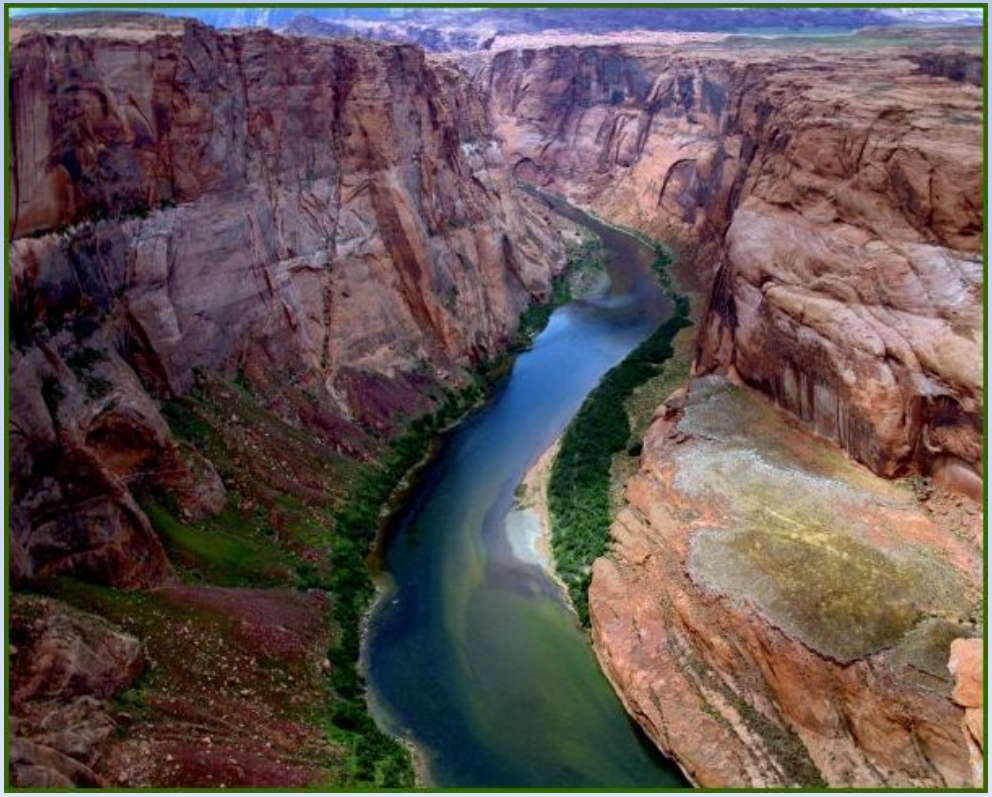

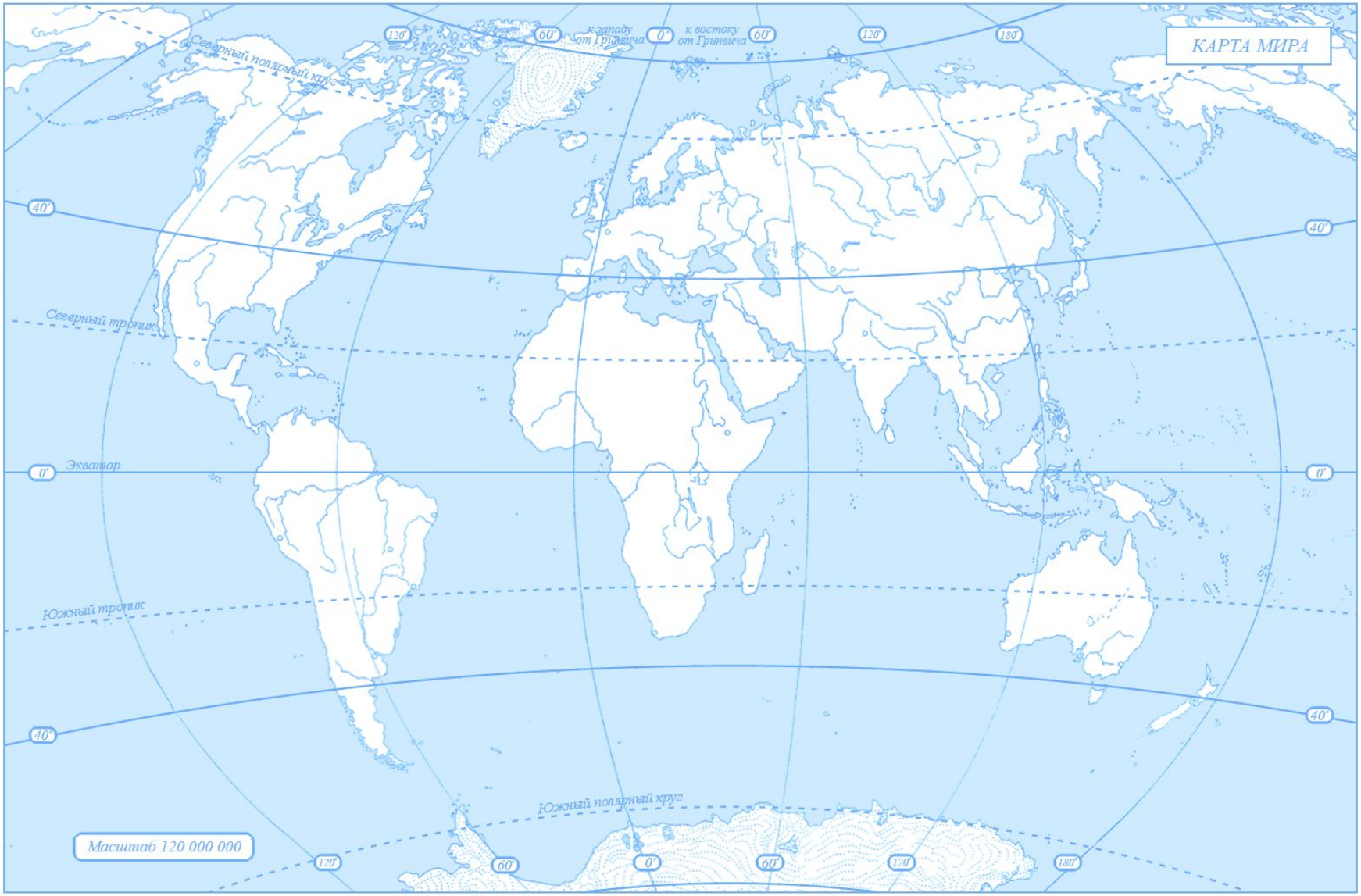

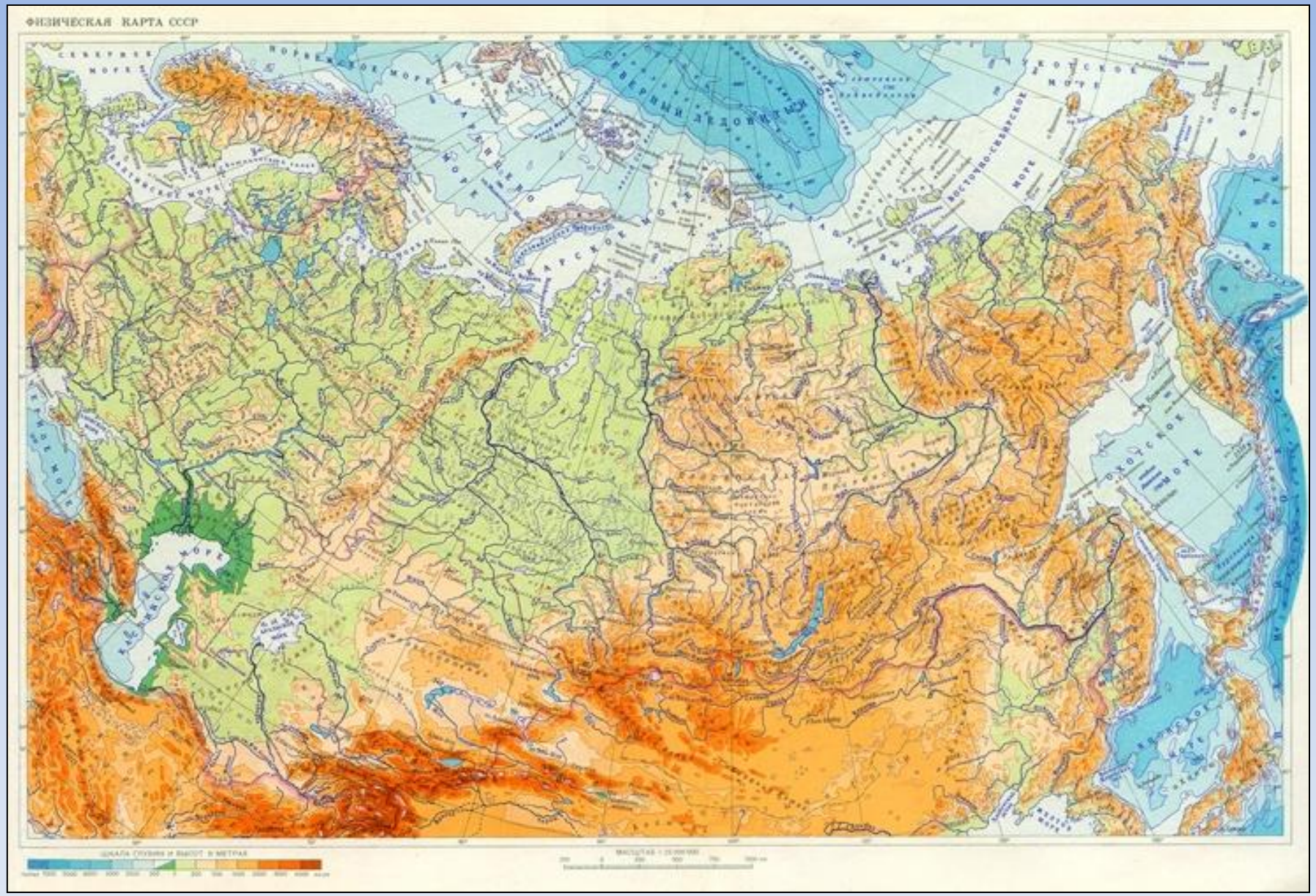

КАРТА МИРА
Северный полярный круг
Северный тропик
Экватор
Южный тропик
Южный полярный круг
к западу от Гринвича
к востоку от Гринвича
120°
60°
0°
60°
120°
180°
40°
40°
0°
0°
40°
40°
Масштаб 120 000 000

ФИЗИЧЕСКАЯ КАРТА СССР
СЕВЕРНОЕ МОРЕ
БАЛТИЙСКОЕ МОРЕ
СЕВЕРНЫЙ ЛЕДОВИТЫЙ ОКЕАН
КАСПИЙСКОЕ МОРЕ
ВОСТОЧНО-СИБИРСКОЕ МОРЕ
ОХОТСКОЕ МОРЕ
ЧЕРНОЕ МОРЕ
ШКАЛА ГЛУБИН И ВЫСОТ В МЕТРАХ

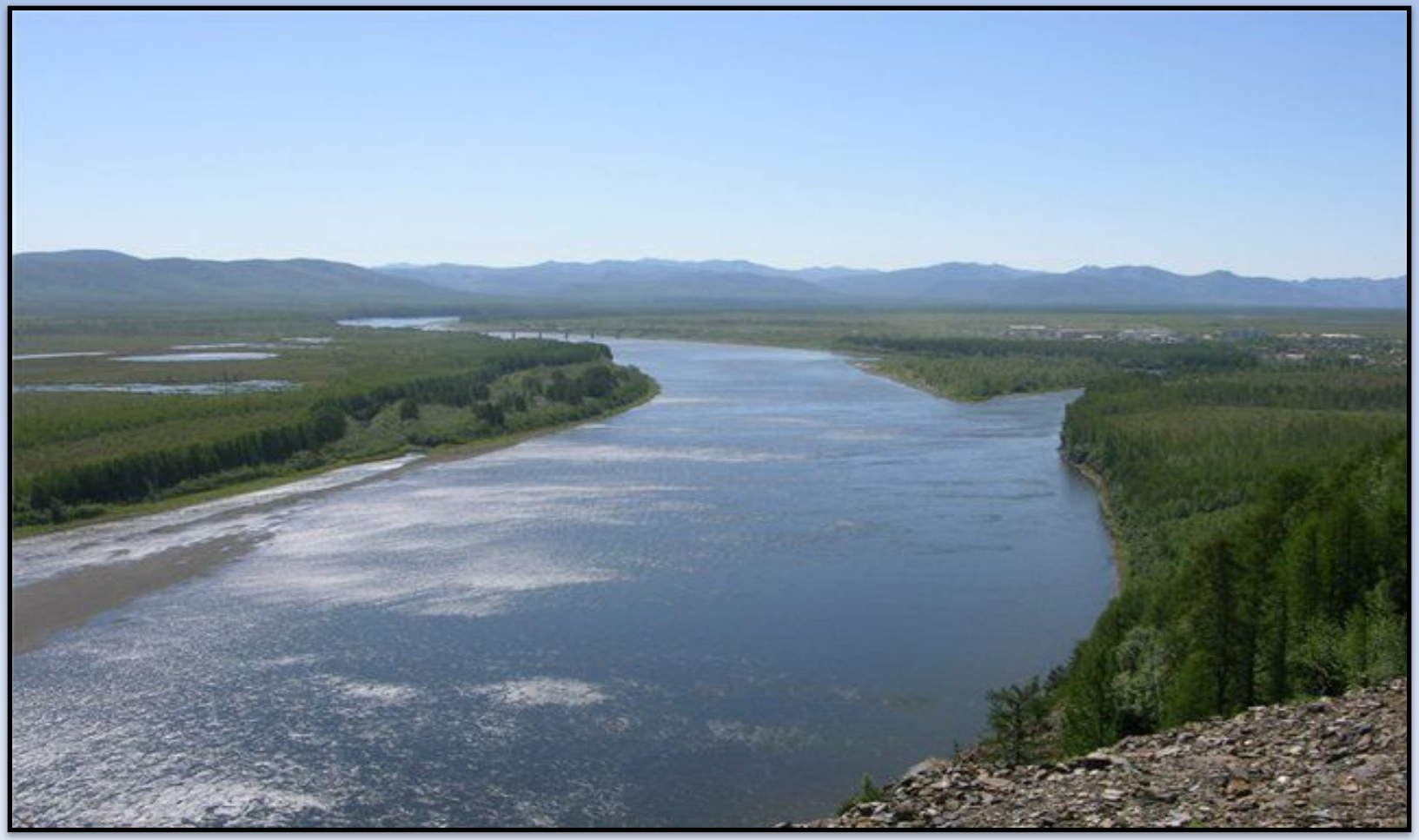

Река – это поток воды, текущий в выработанном им углублении

Речной бассейн

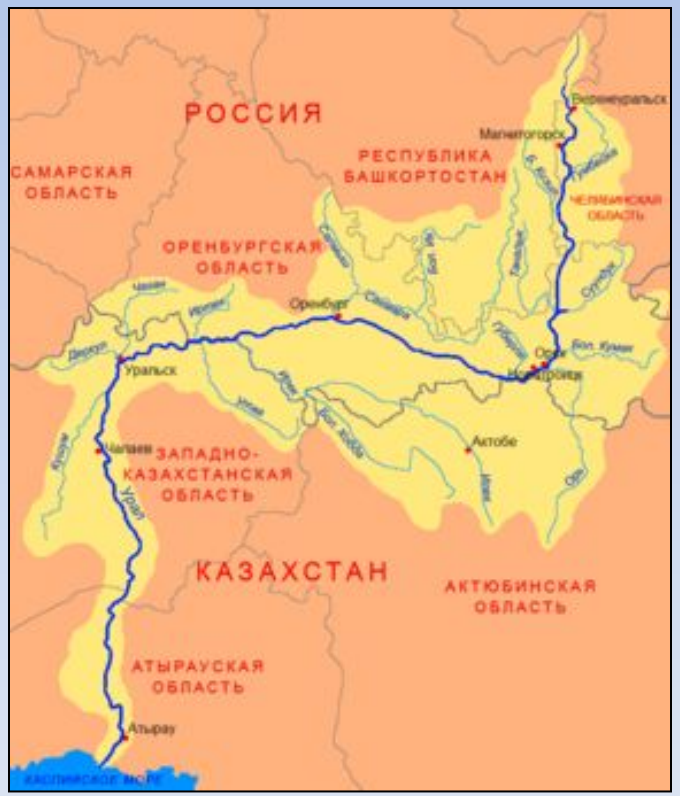

-это участок суши, с которого вся вода стекает в реку

Водораздел

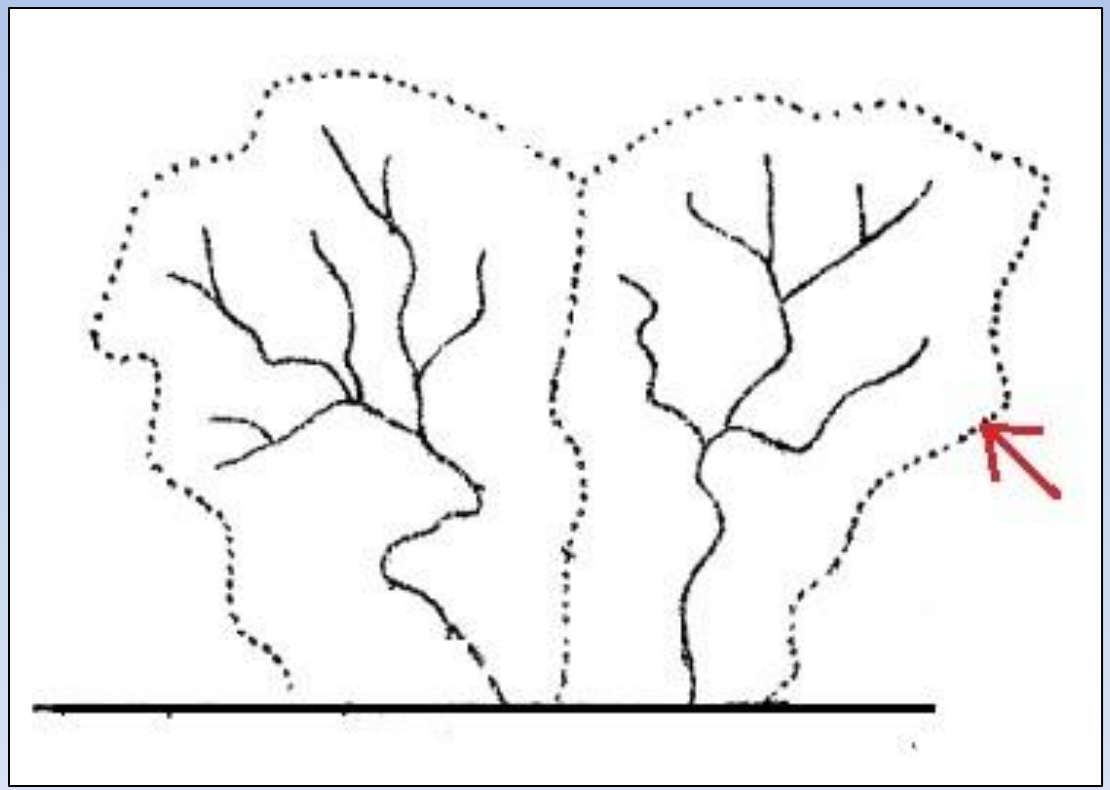

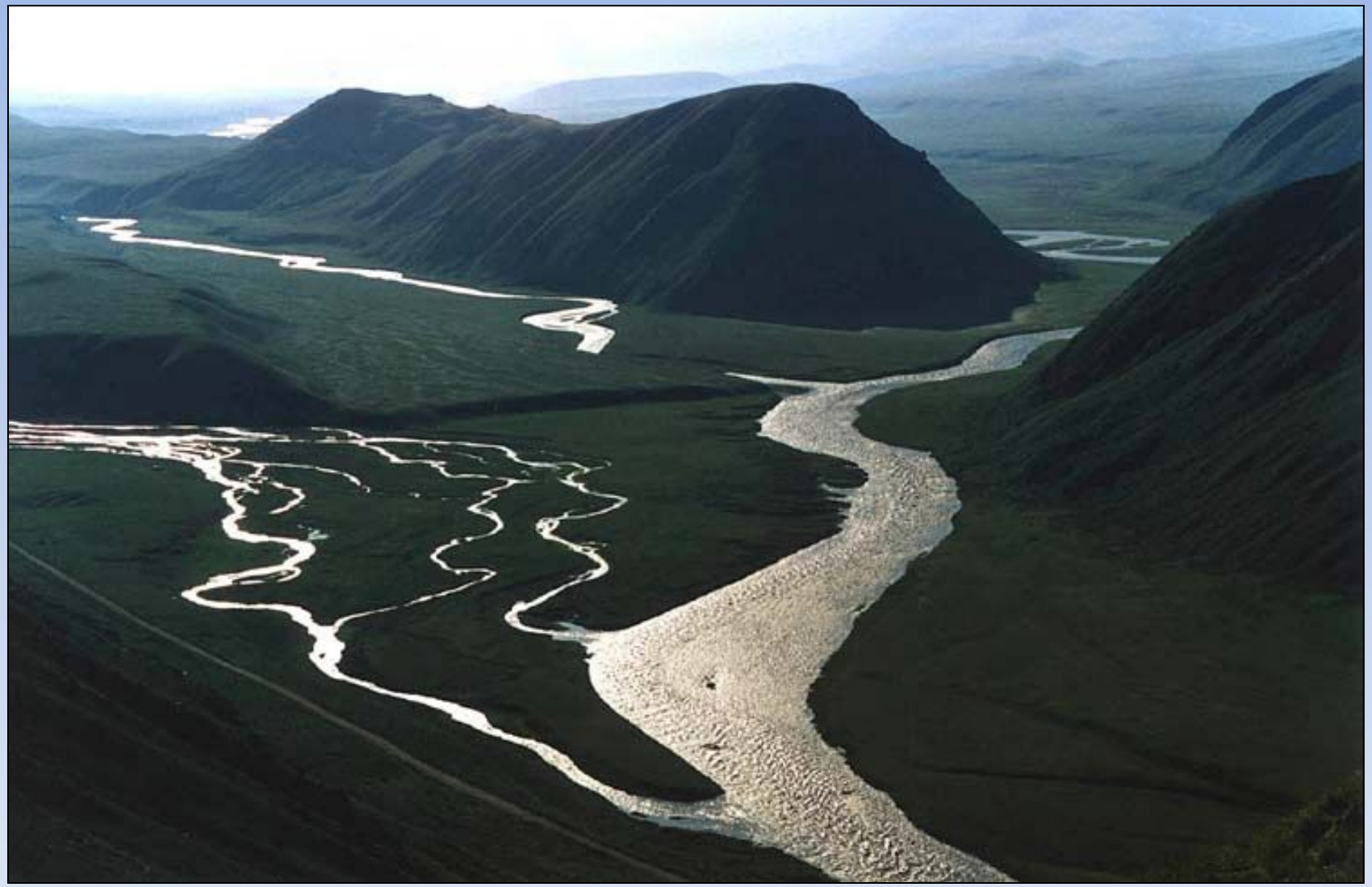

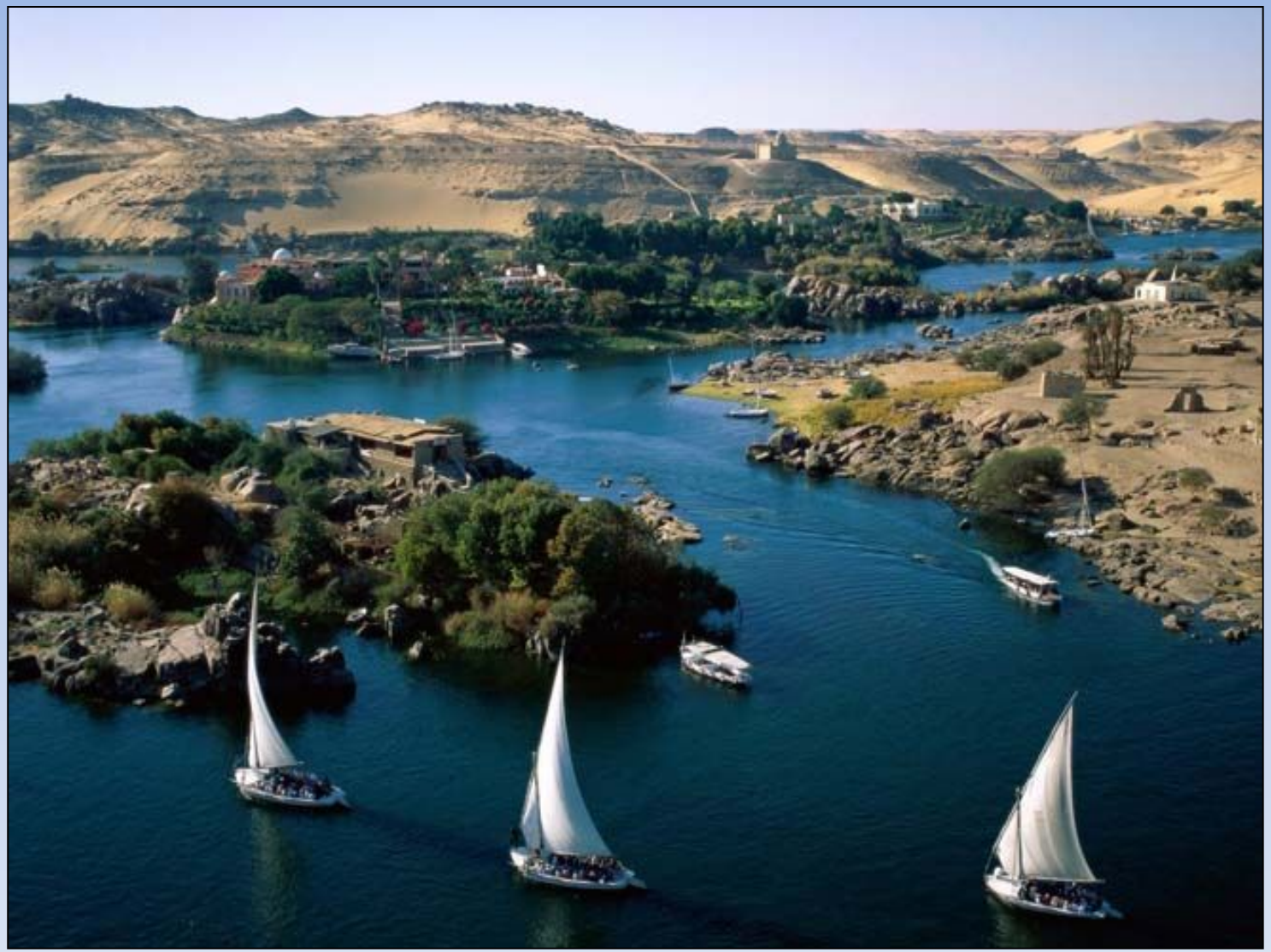

– граница, разделяющая речные бассейны

Исток

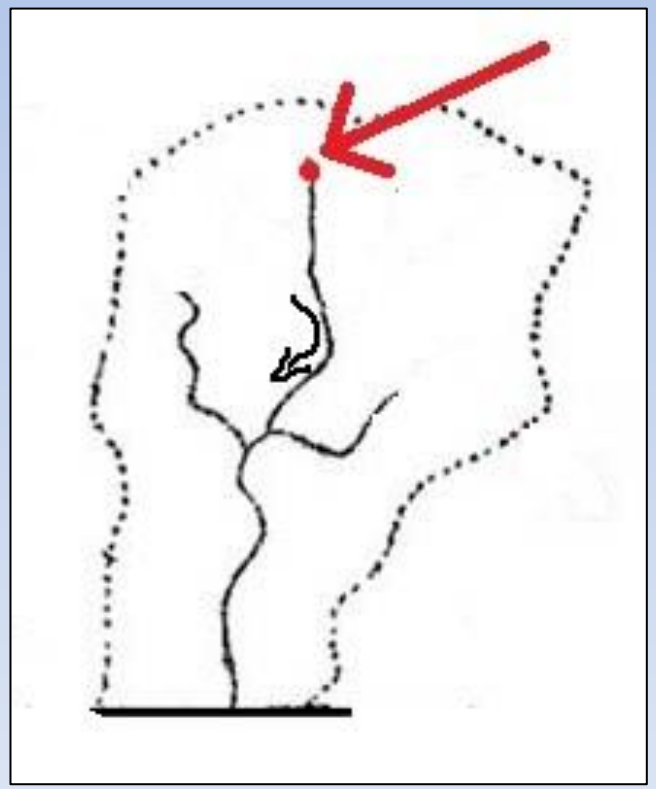

– место, где река берет начало

Река может начинаться из:

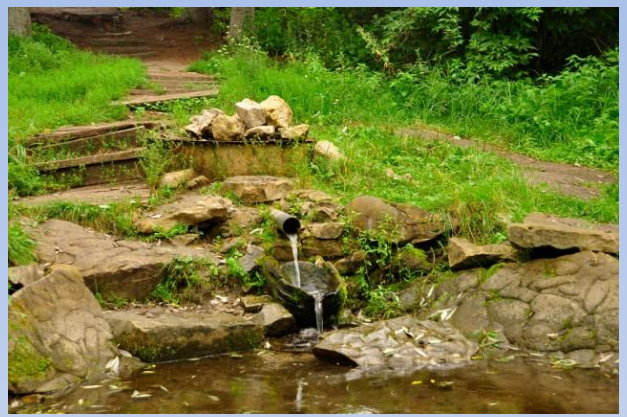

Рис.1 Исток р. Ока

Родника…

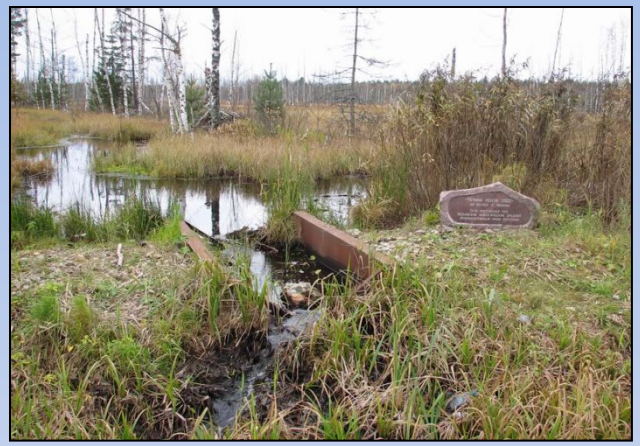

Рис. 2 Исток р. Москва

Болота…

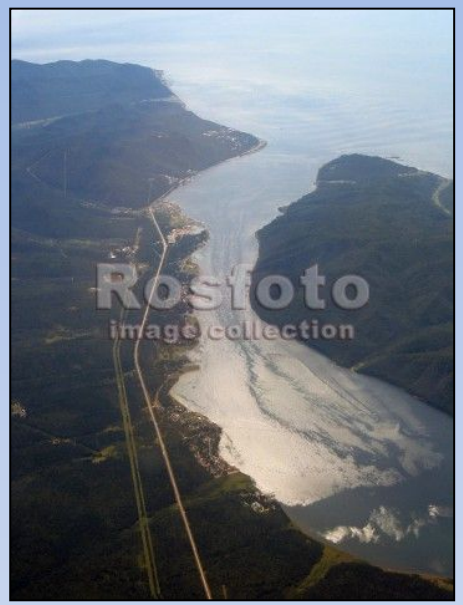

Рис. 3 Исток р. Ангара

Озера...

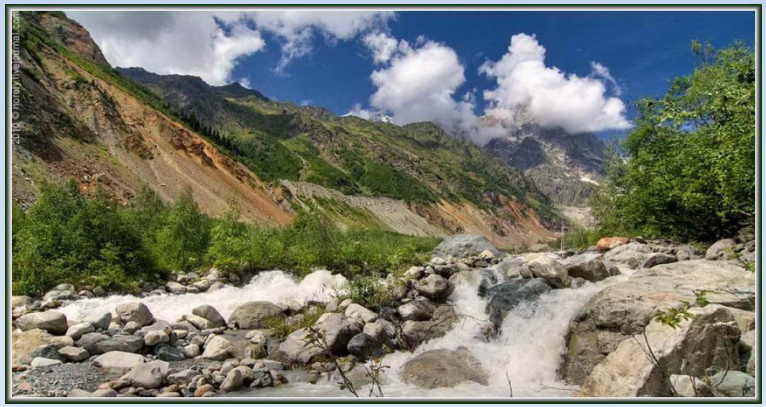

Рис. 4 Исток р. Терек

Гор…

Устье

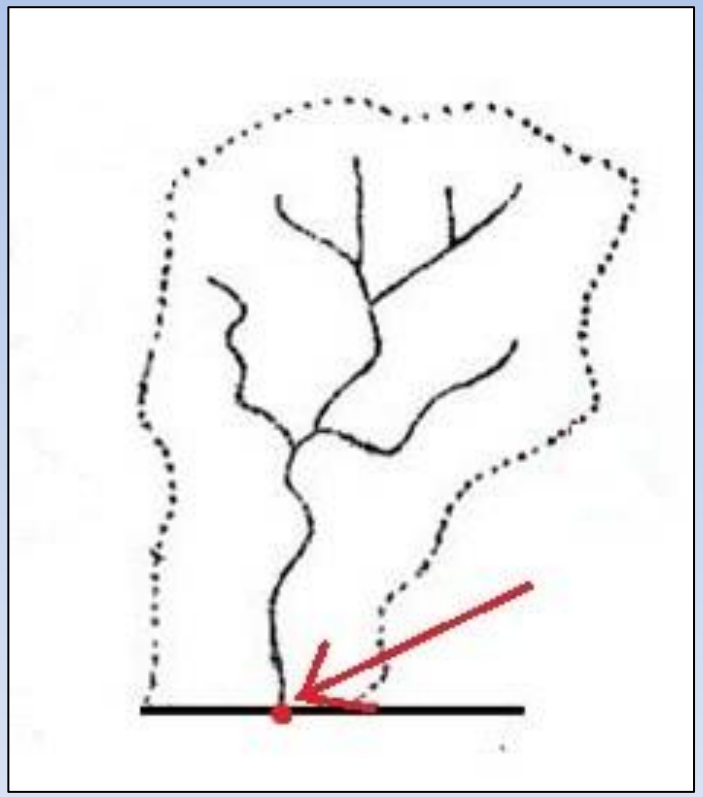

– место впадения реки

Река может впадать в…

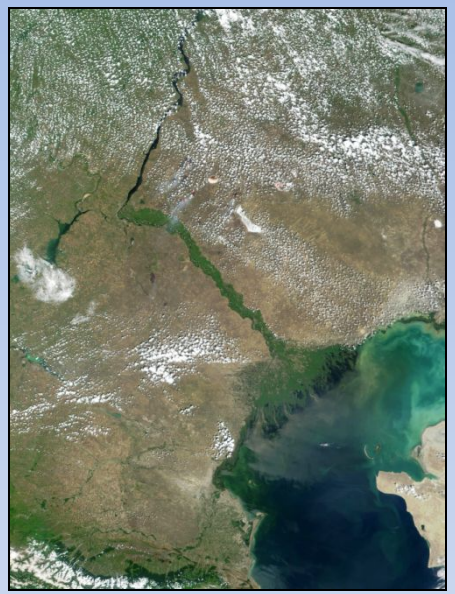

Рис. 5 Устье р. Волга

Море…

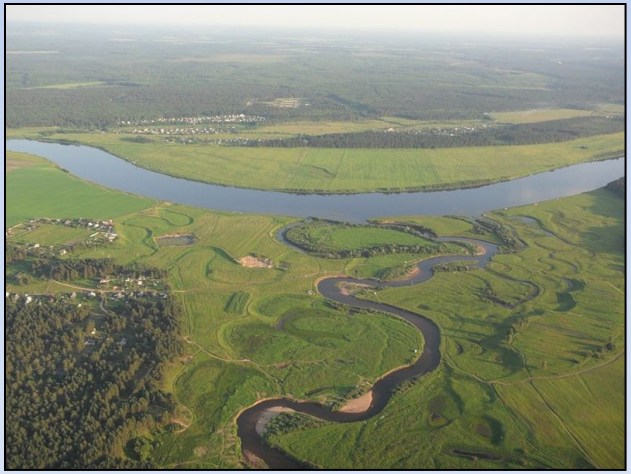

Рис. 7 Устье р. Иртыш

Или в другую реку…

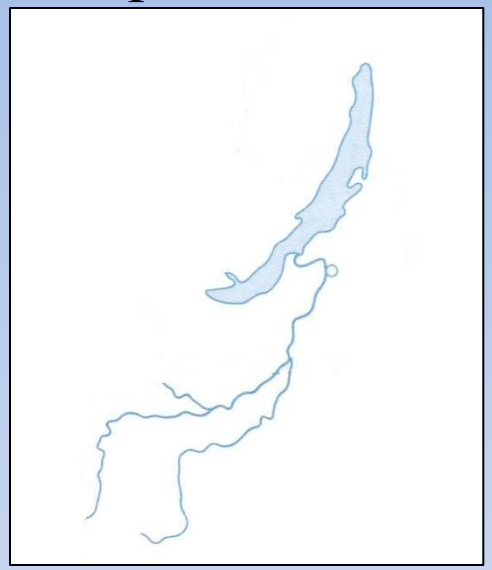

Рис. 6 Устье р. Селенга

Озеро…

Приток

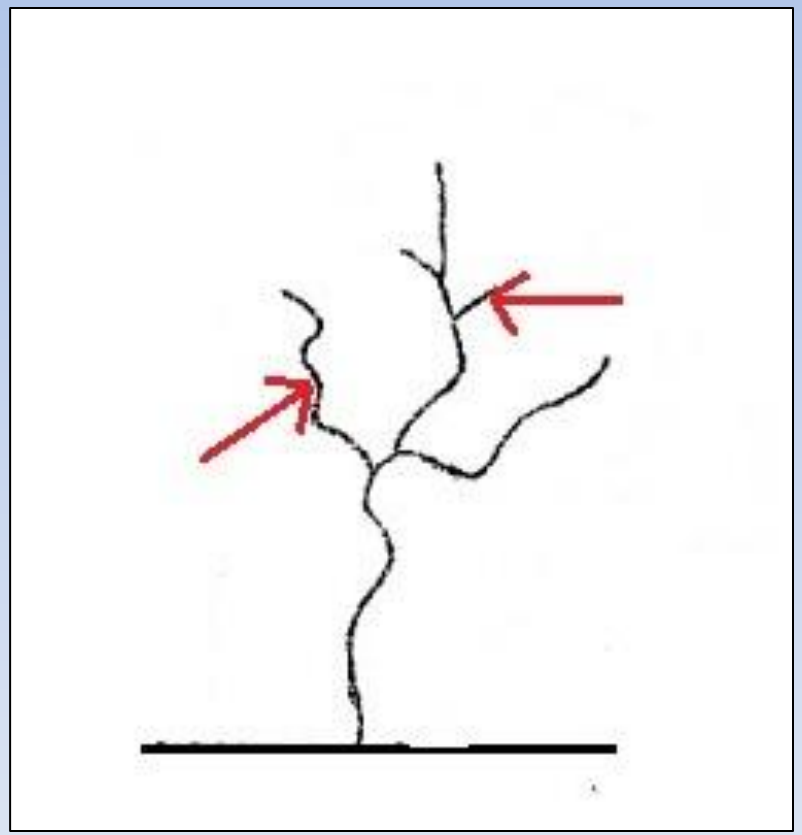

– река, впадающая в более крупную реку

Притоки бывают:

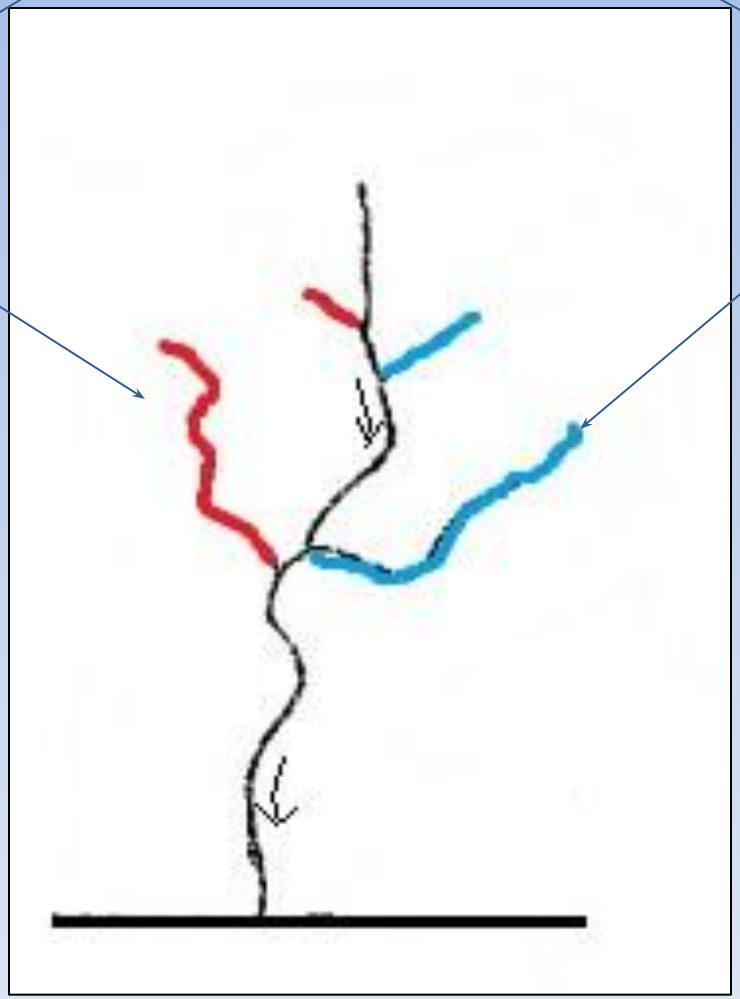

Рис. 8 Левые и правые притоки реки

Правые

Левые

Исток	Устье	Притоки
Исток – место, где река берет начало Откуда река может начинаться? *(из родника, из болота, из озера, в горах)* Примеры: р.Ока- из родника р.Москва- из болота р.Ангара –из озера р.Терек – из гор	Устье – место впадения реки Куда река может впадать? *(в море, озеро, или в другую реку)* Примеры: р.Волга-в Каспийское море р.Селенга-в озеро Байкал р.Иртыш-в реку Обь	Приток – река, впадающая в более крупную реку Какие притоки есть у реки? *(правые и левые)* Как же определить, какой приток – правый или левый? *(Встать лицом по течению и справа будет правый приток, а слева – левый приток).*

Укажите стрелками соответствие цифры на карте и названием части реки.

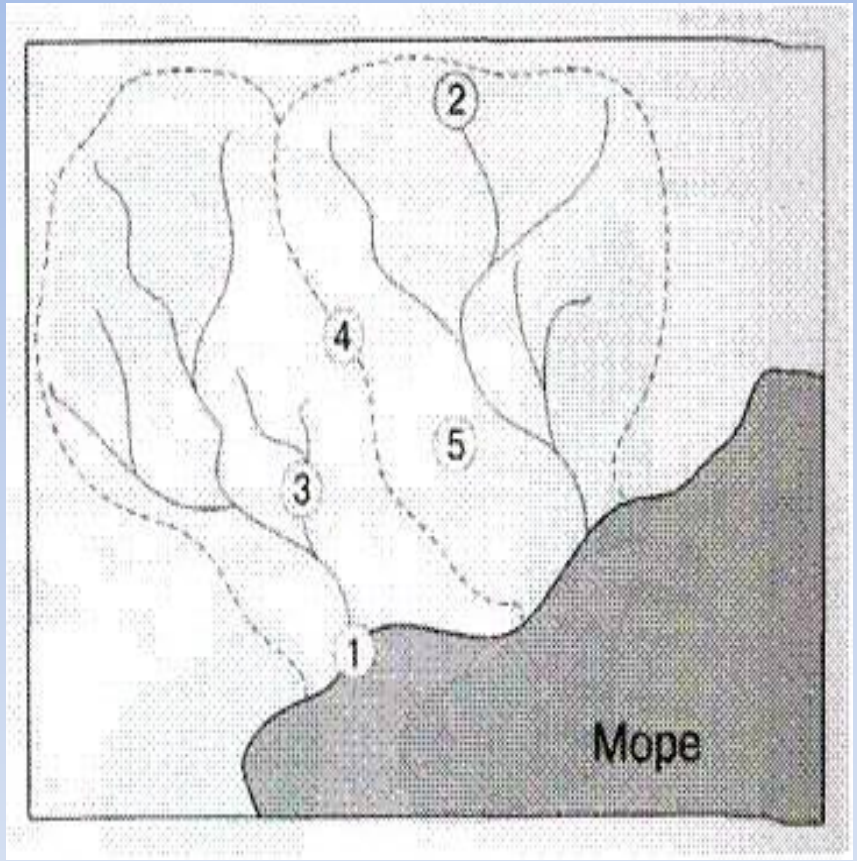

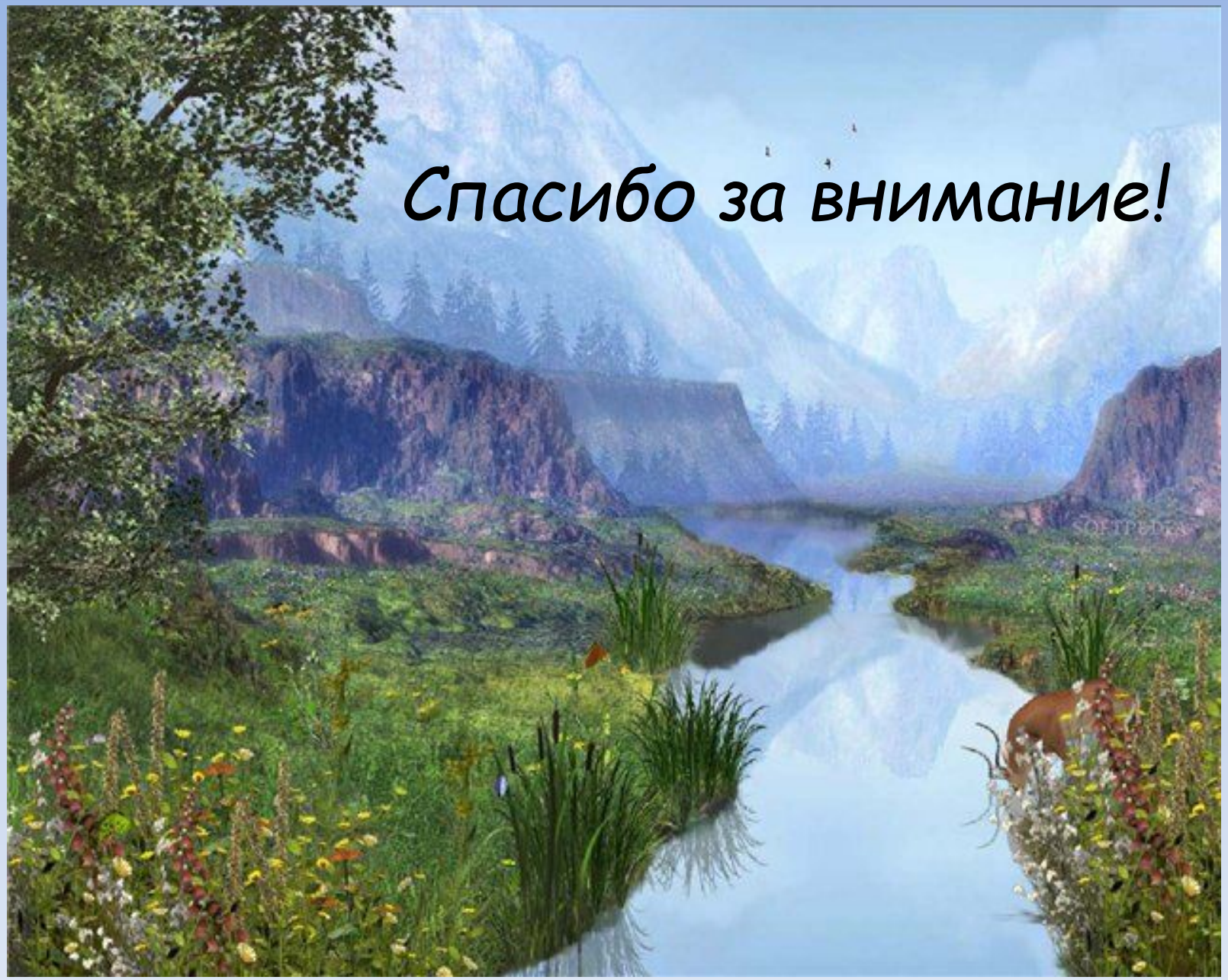

Исток	1
Речной бассейн	2
Устье	3
Водораздел	4
Приток	5

Спасибо за внимание!