Стереометрия
Аксиомы стереометрии

Геометрия 10 класс.

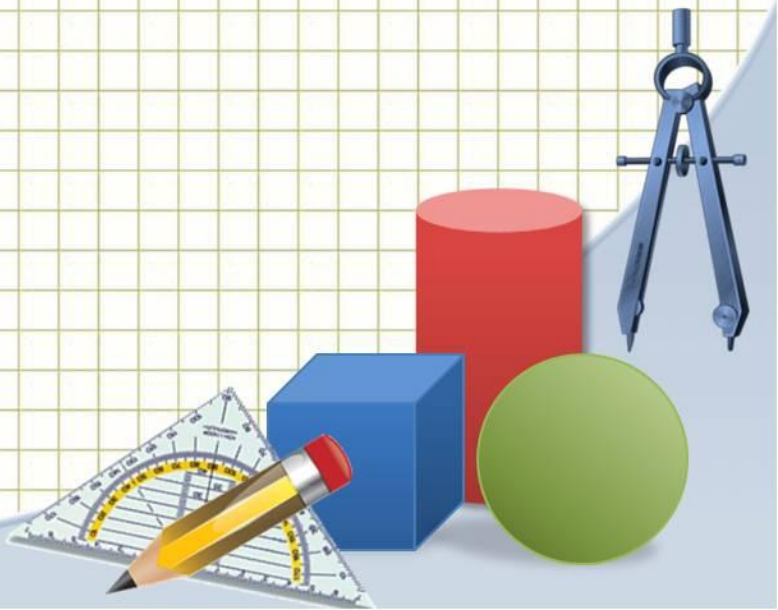

- Что такое геометрия?

Геометрия – наука о свойствах геометрических фигур

«Геометрия» - (греч.) – «землемерие»

- Что такое планиметрия?

Планиметрия – раздел геометрии, в котором изучаются свойства фигур на плоскости.

- Основные понятия планиметрии?

Основные понятия планиметрии:

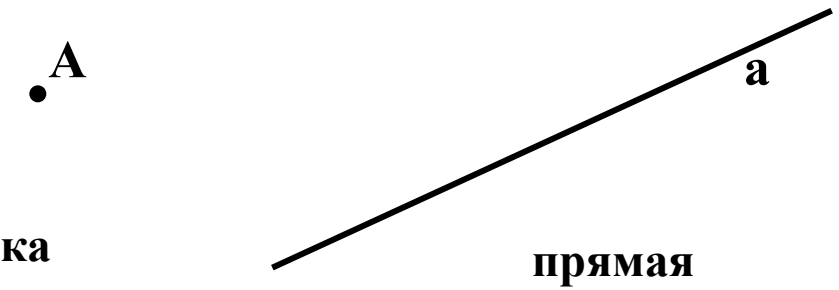

Для обозначения точек как и в планиметрии используют прописные латинские буквы:

F

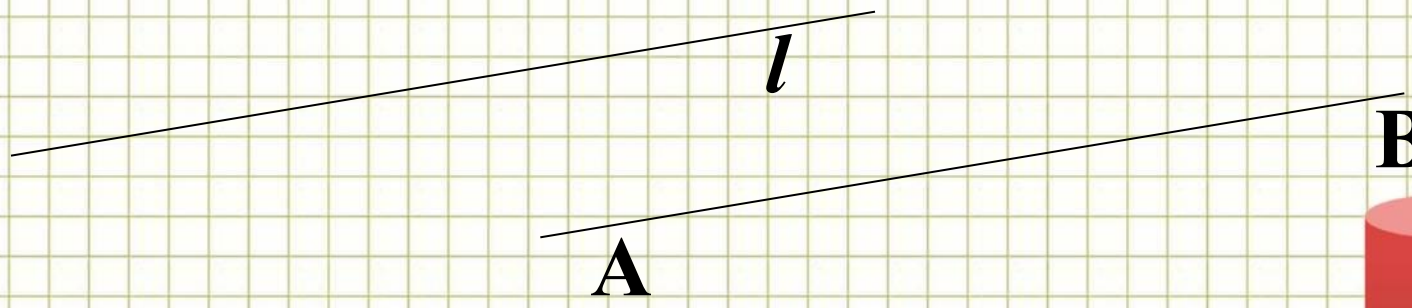

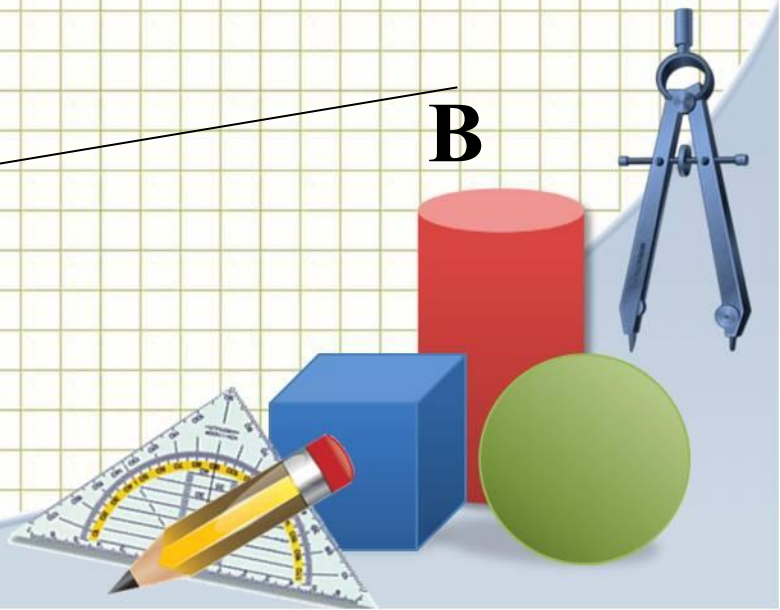

Прямую обозначают одной строчной латинской буквой и двумя прописными латинскими буквами:

Основные аксиомы планиметрии.

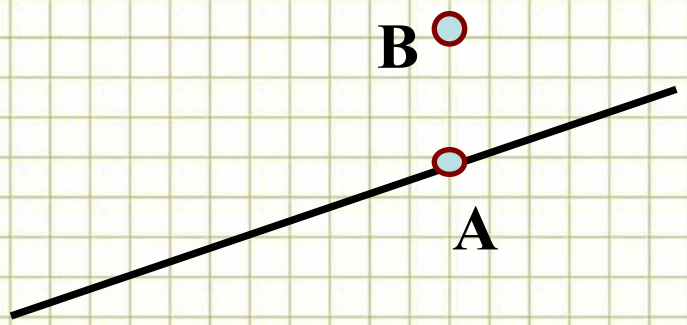

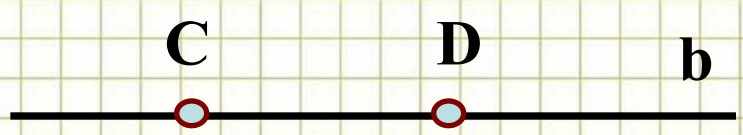

Какова бы ни была прямая, существуют точки, принадлежащие этой прямой, и точки, не принадлежащие ей.

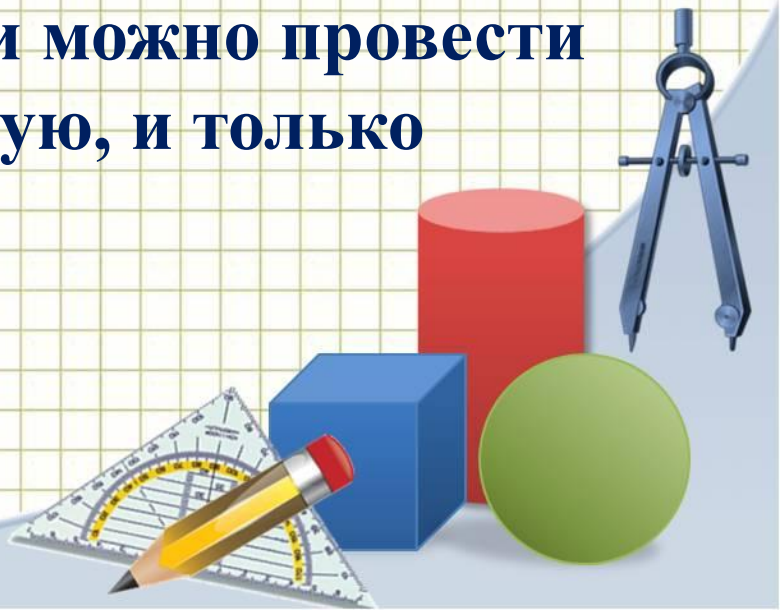

Через любые две точки можно провести прямую, и только одну.

Стереометрия изучает свойства фигур в пространстве.

Слово **«стереометрия»** происходит от греческих слов **«стереос»** объемный, пространственный, **«метрео»** – мерить.

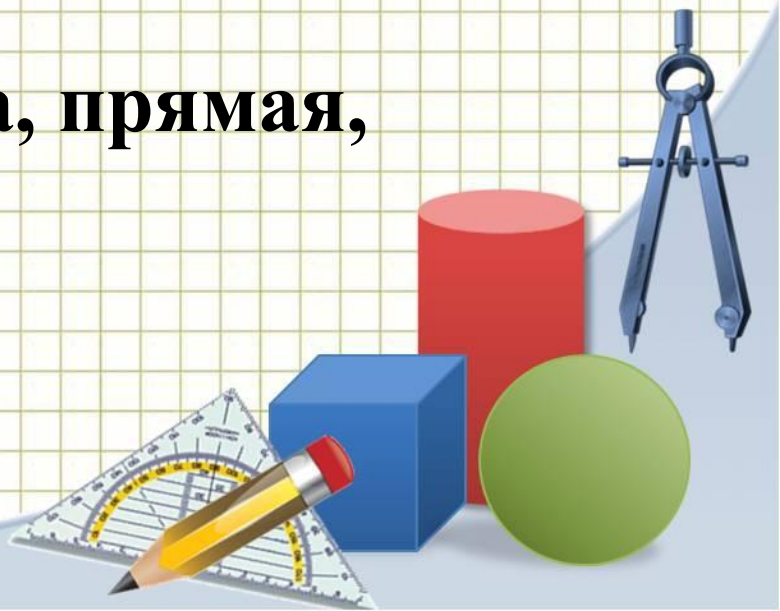

Основные фигуры: точка, прямая, плоскость.

Стереометрия

Раздел геометрии, в котором изучаются свойства фигур в пространстве

Основные фигуры в пространстве:

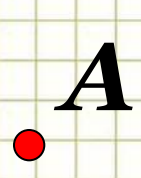

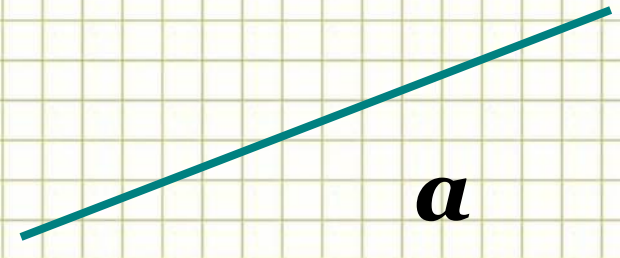

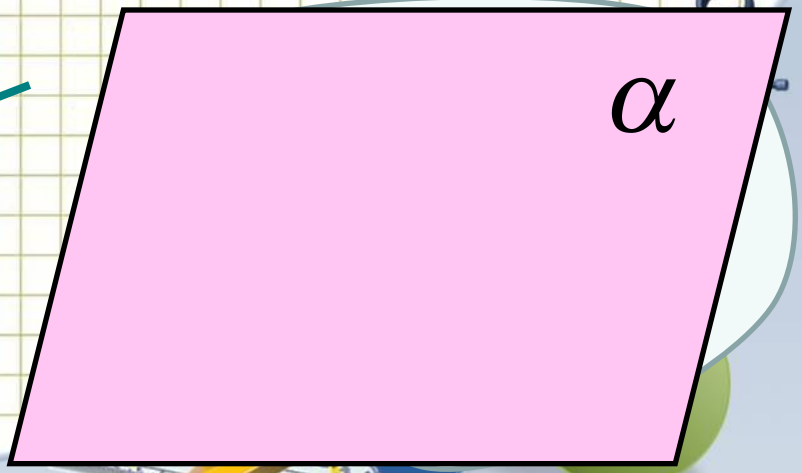

Точка	Прямая	Плоскость

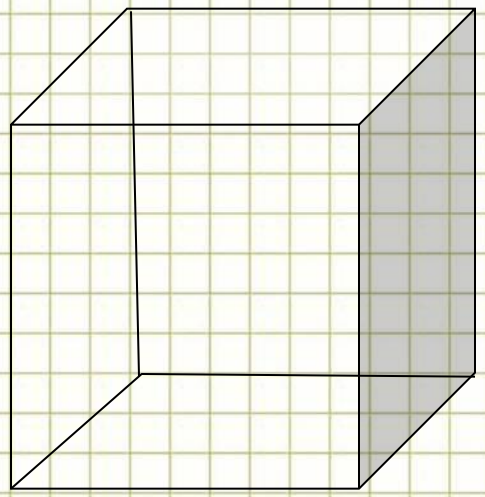

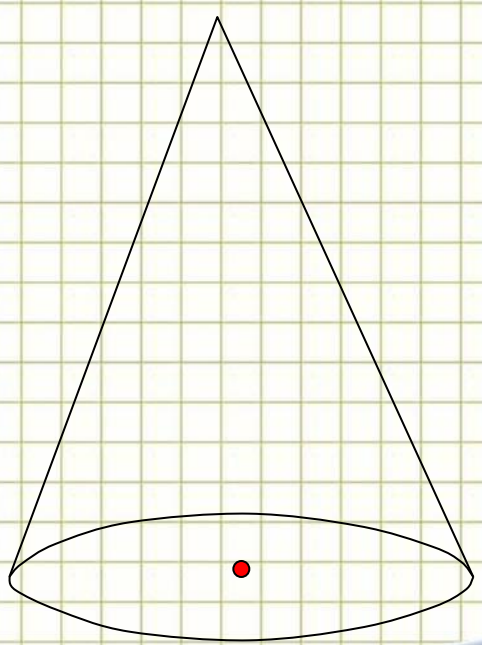

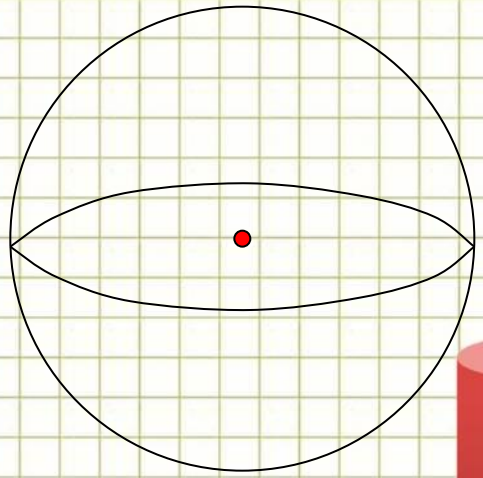

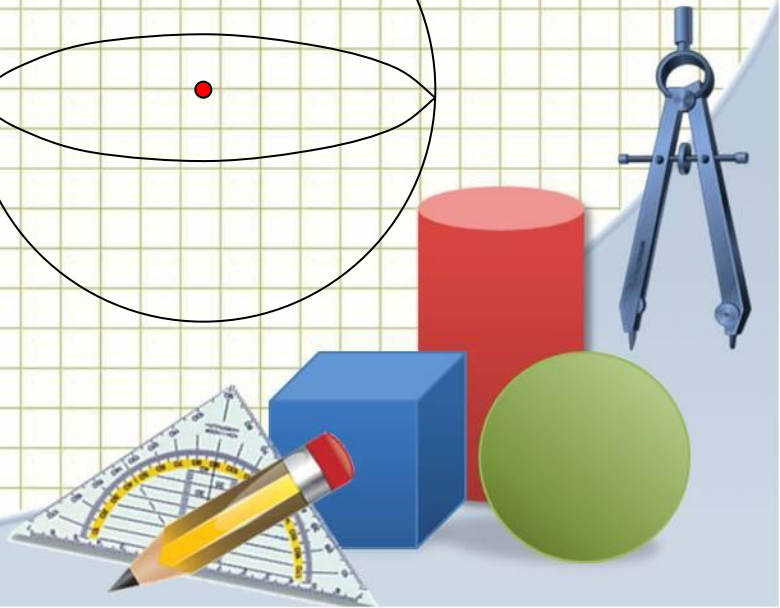

Наряду с основными фигурами мы будем рассматривать геометрические тела и их поверхности. Такие, как: куб, параллелепипед, призма, пирамида.

А также тела вращения: шар, сфера, цилиндр, конус.

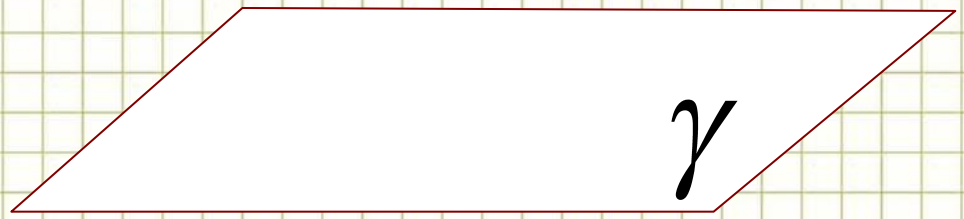

Плоскость в стереометрии обозначают греческими буквами, например: $\alpha \quad \beta \quad \gamma$

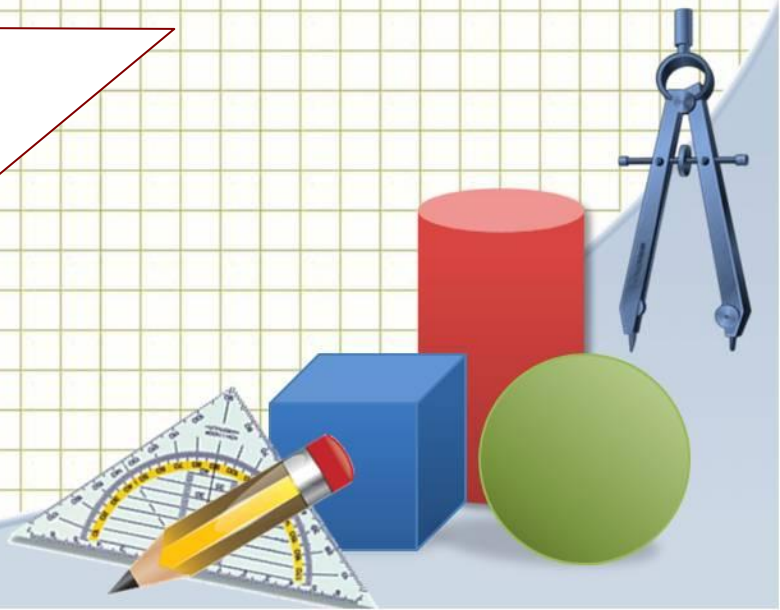

А на рисунках чаще всего плоскость изображают в виде параллелограмма. Но следует понимать и представлять себе данную геометрическую фигуру как неограниченную во все стороны.

При изучении в курсе стереометрии геометрических тел пользуются их плоскими изображениями на чертеже.

Изображением пространственной фигуры служит ее проекция на плоскость.

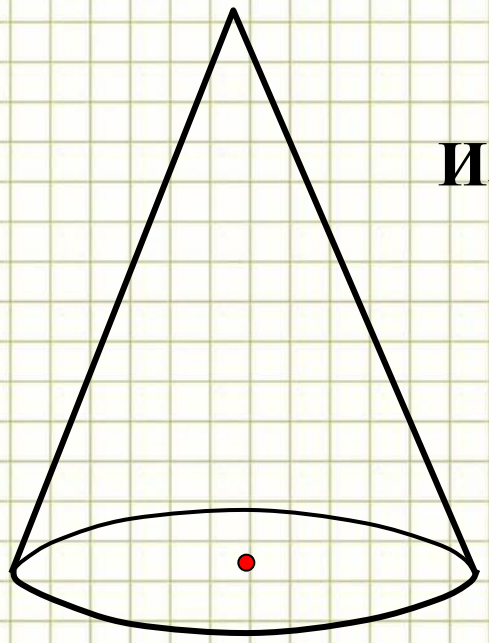

Изображения конуса

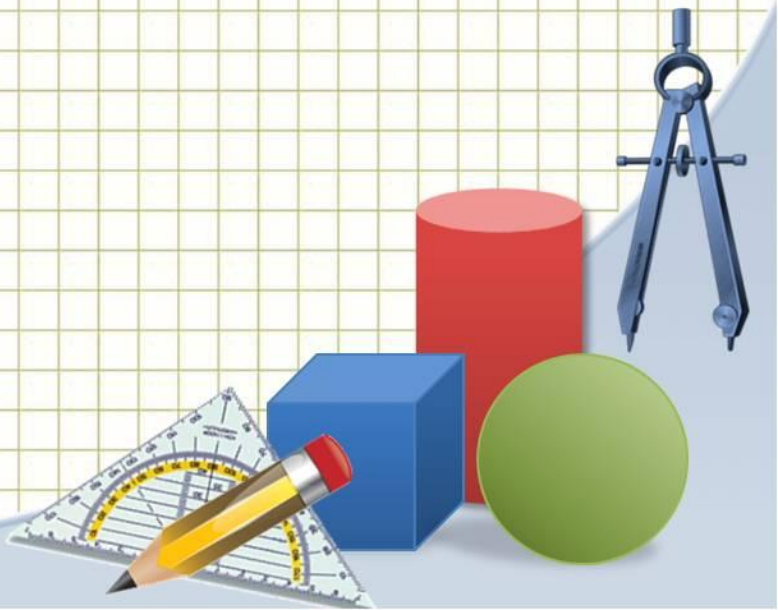

Основные свойства точек, прямых и плоскостей выражены в аксиомах. Существует множество аксиом стереометрии, в учебнике вам представлены три:

A_1. Через любые три точки, не лежащие на одной прямой, проходит плоскость, и притом только одна.

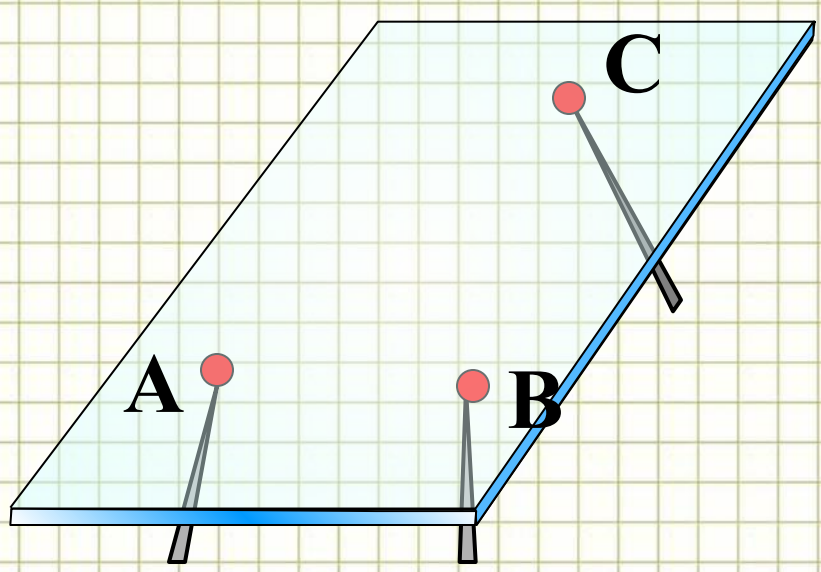

Самый простой пример к аксиоме A_1 из повседневной жизни:

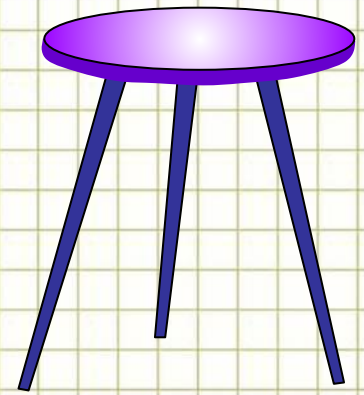

Табурет с тремя ножками всегда идеально встанет на пол и не будет качаться. У табурета с четырьмя ножками бывают проблемы с устойчивостью, если ножки стула не одинаковые по длине.

Табурет качается, т. е. опирается на три ножки, а четвертая ножка (четвертая «точка») не лежит в плоскости пола, а висит в воздухе.

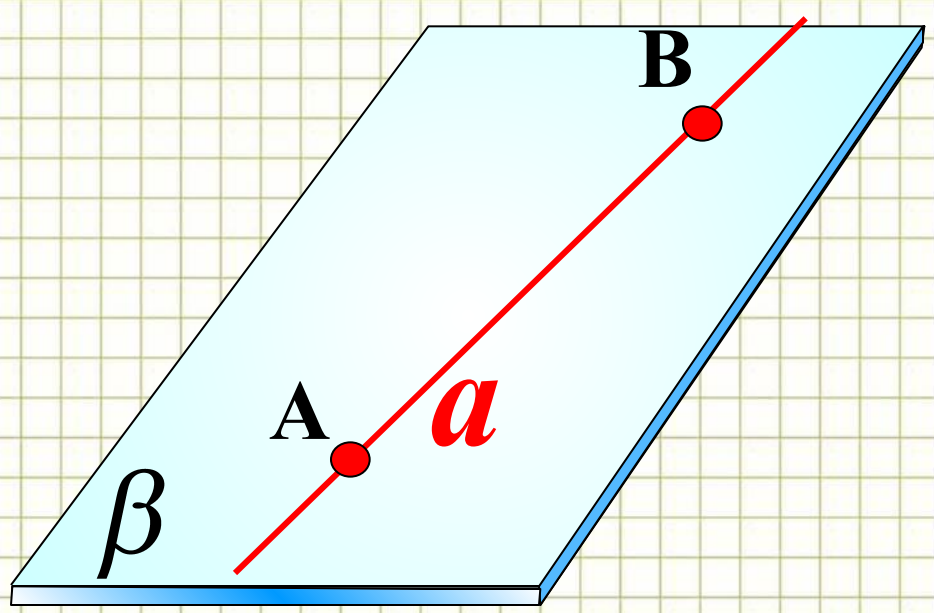

A_2. Если две точки прямой лежат в плоскости, то все точки прямой лежат в этой плоскости.

$$A \in \beta$$

$$B \in \beta$$

$$a \subset \beta$$

Свойство, выраженное в аксиоме A_2, используется для проверки «ровности» чертежной линейки.

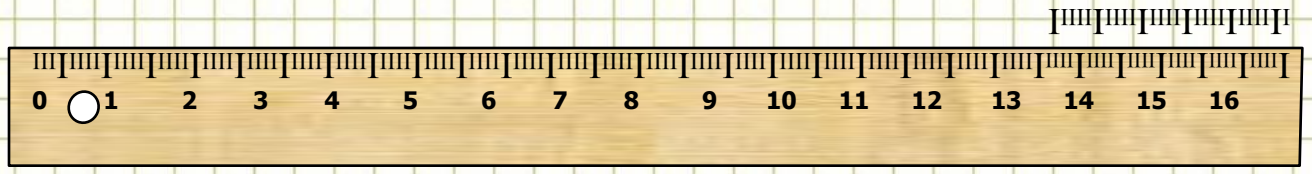

Линейку прикладывают краем к плоской поверхности стола. Если край линейки ровный, то он всеми своими точками прилегает к поверхности стола.

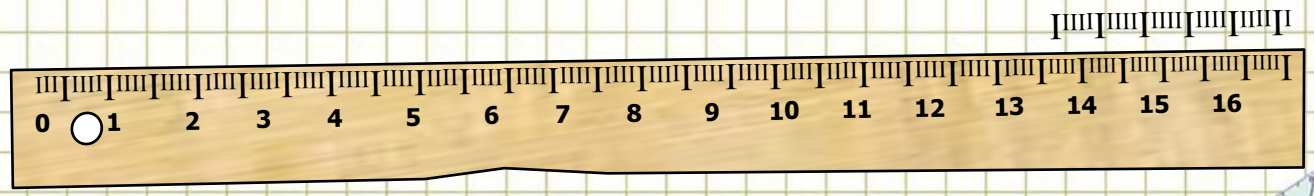

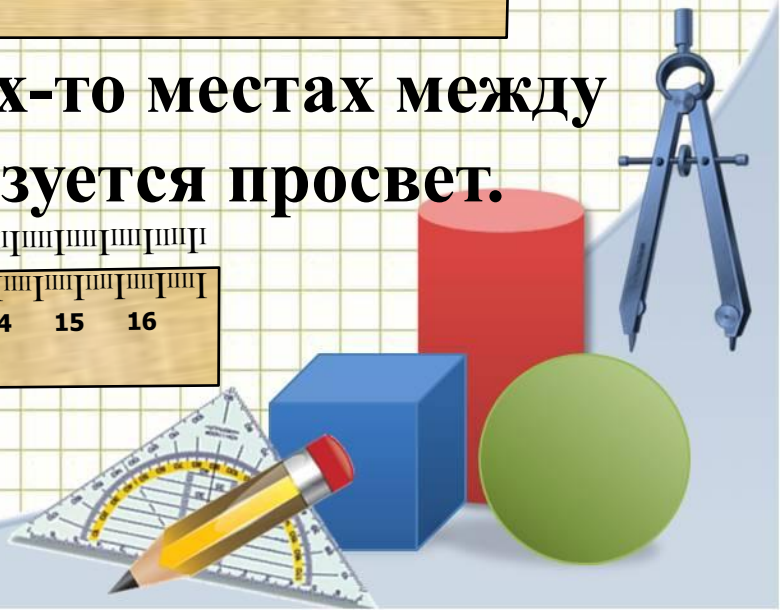

Если край неровный, то в каких-то местах между ним и поверхностью стола образуется просвет.

Следствия из аксиомы A_2:

1. Если прямая не лежит в данной плоскости, то она имеет с ней не более одной общей точки.
2.

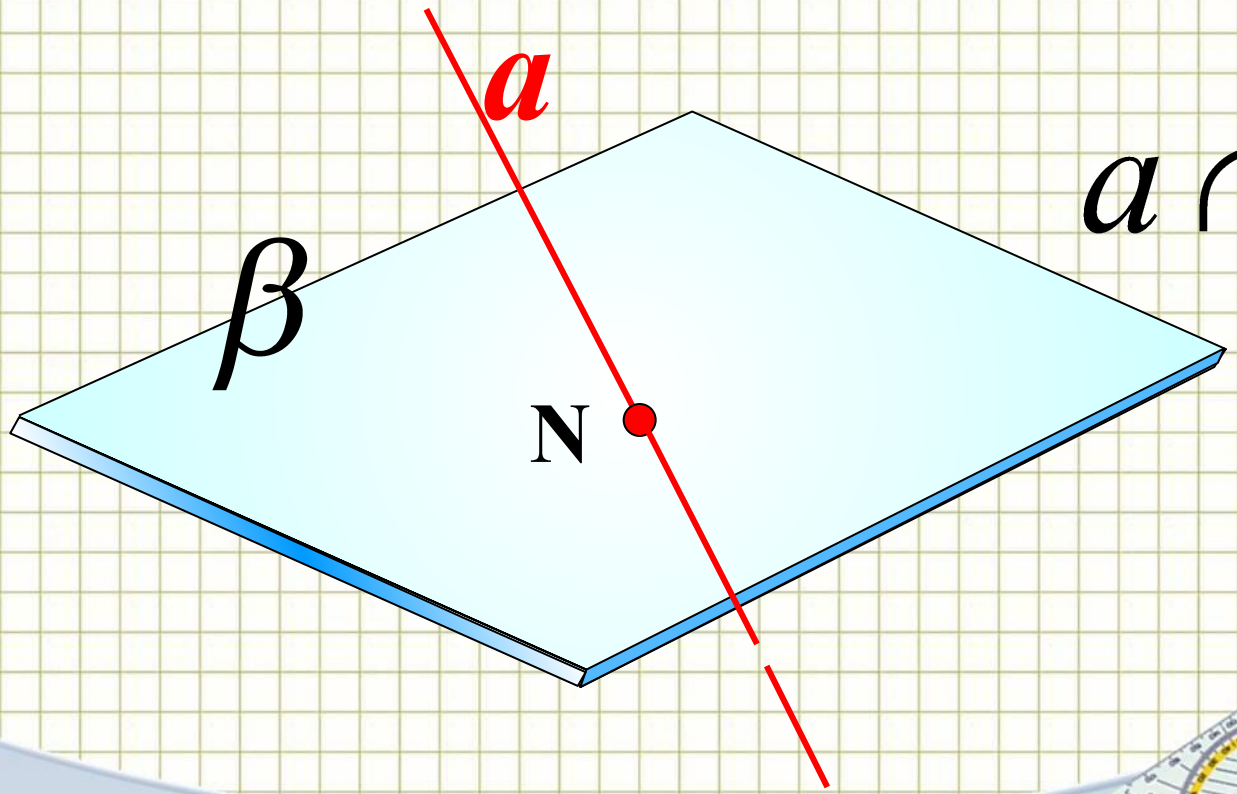

Если прямая и плоскость имеют только одну общую точку, то говорят, что они пересекаются.

$$a \cap \beta = N$$

A_3. Если две плоскости имеют общую точку, то они имеют общую прямую, на которой лежат все общие точки этих плоскостей.

$$\beta \cap \gamma = a$$

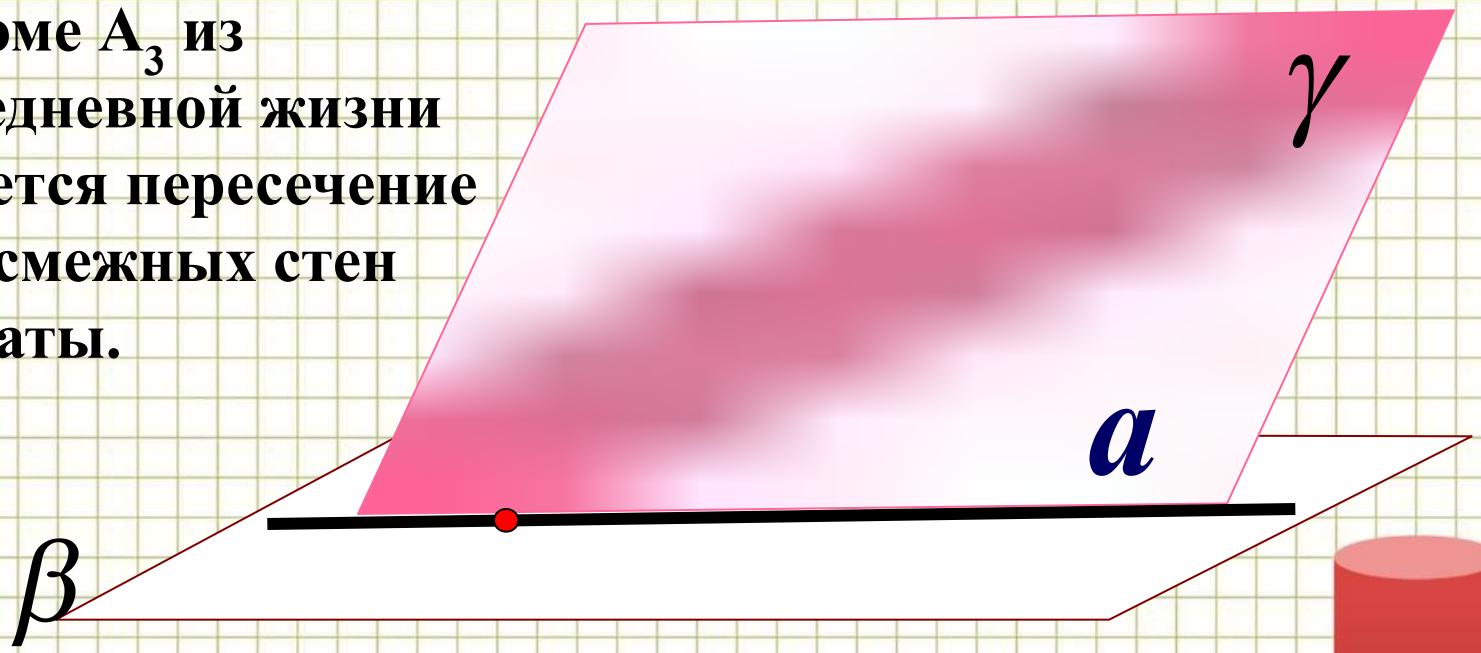

Самый простой пример к аксиоме A_3 из повседневной жизни является пересечение двух смежных стен комнаты.

Аксиомы стереометрии описывают:

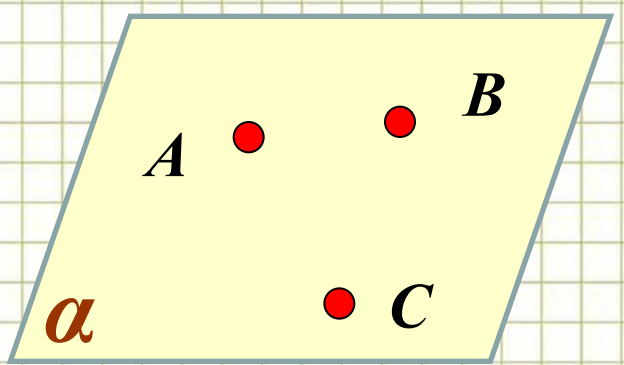

A1

Способ задания плоскости

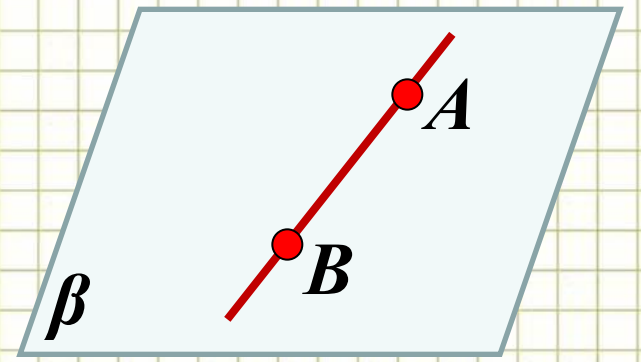

A2

Взаимное расположение прямой и плоскости

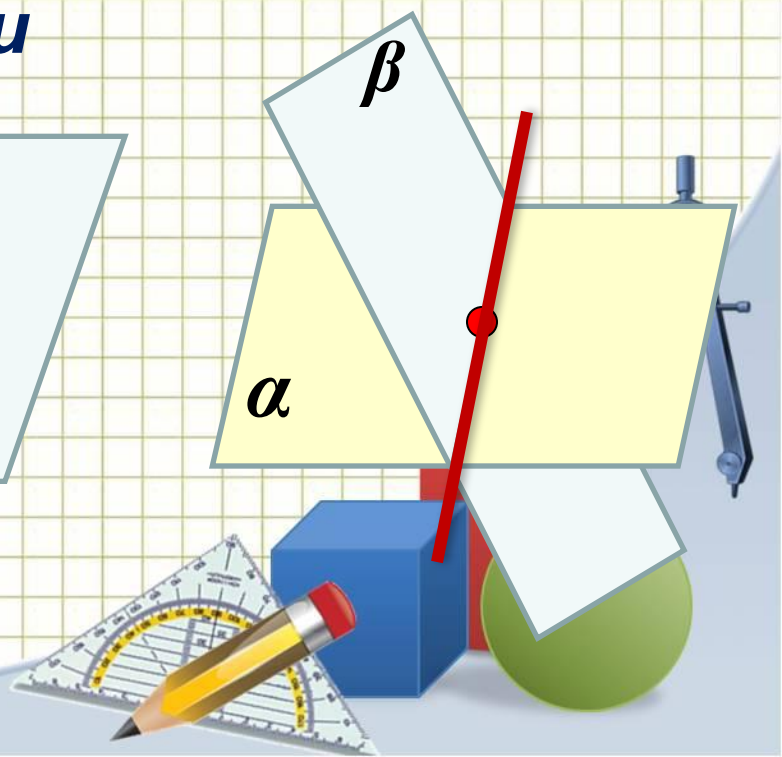

A3

Взаимное расположение плоскостей

Взаимное расположение прямой и плоскости

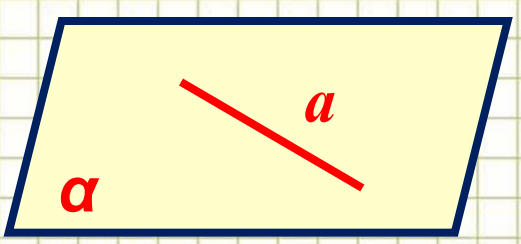

Прямая лежит в плоскости

$a \subset \alpha$

Множество общих точек

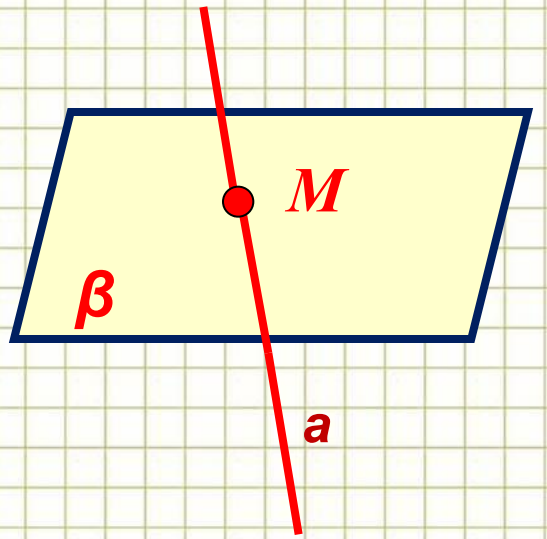

Прямая пересекает плоскость

$a \cap \beta = M$

Единственная общая точка

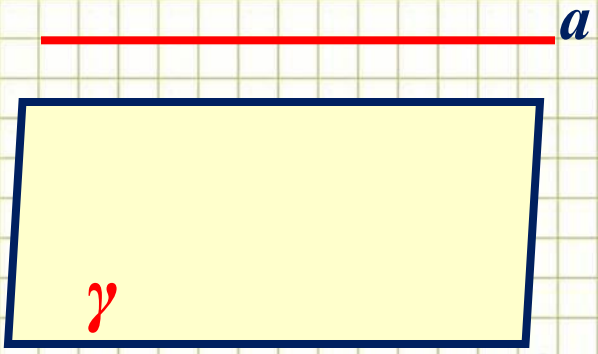

Прямая не пересекает плоскость

$a \not\subset \gamma$

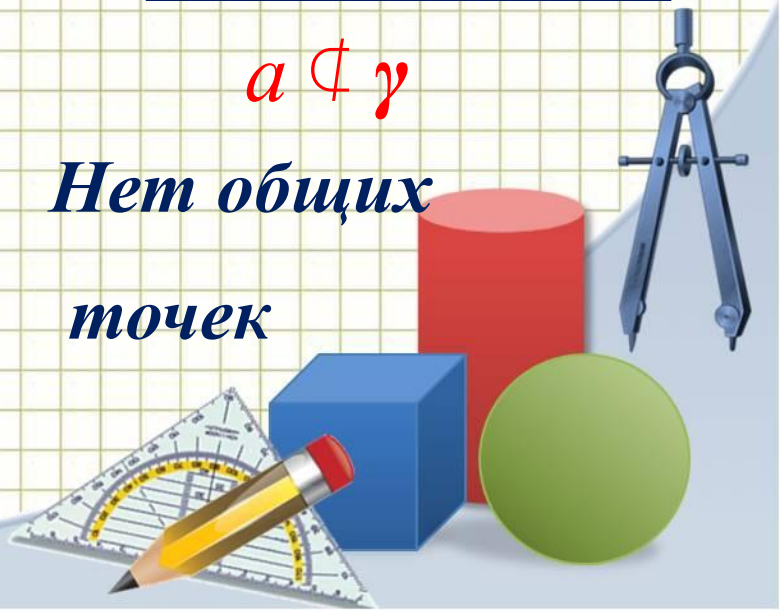

Нет общих точек

Прочитайте чертеж

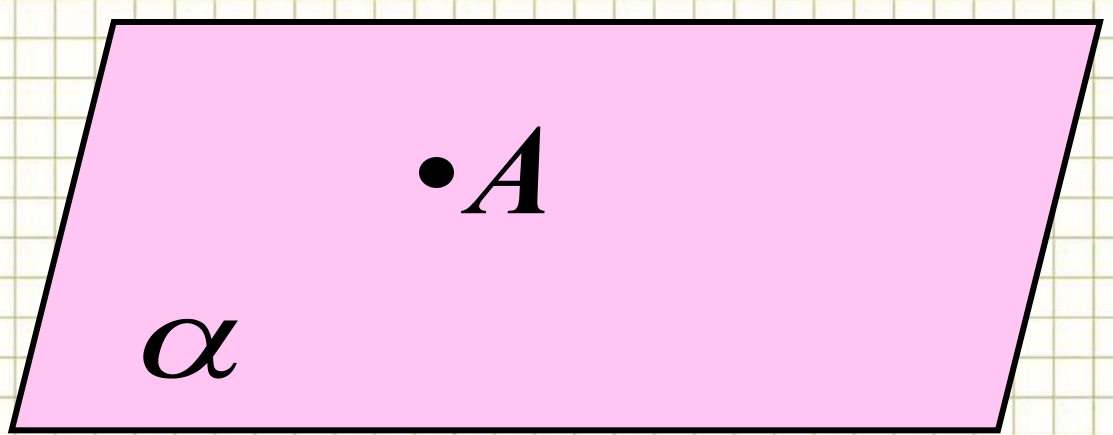

$A \in \alpha$

$C \notin \alpha$

Прочитайте чертеж

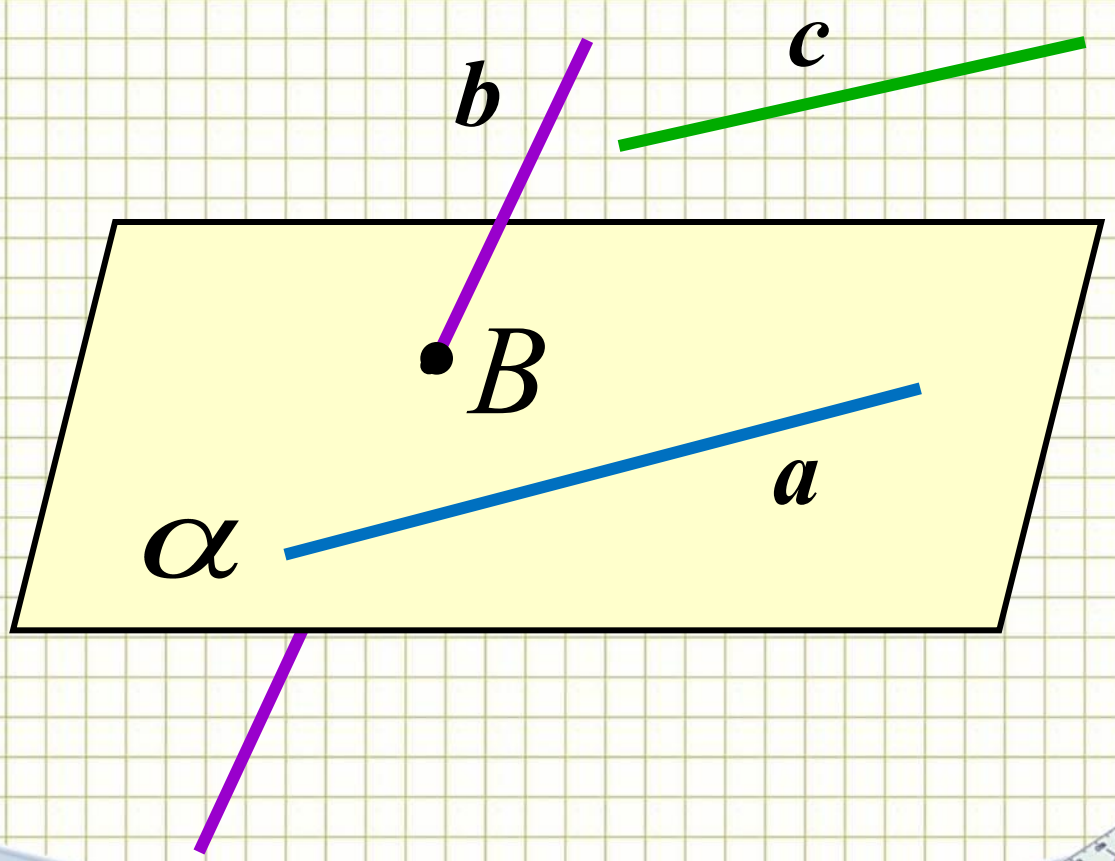

$a \in \alpha$

$b \cap \alpha = B$

$c \notin \alpha$

Прочитайте чертеж

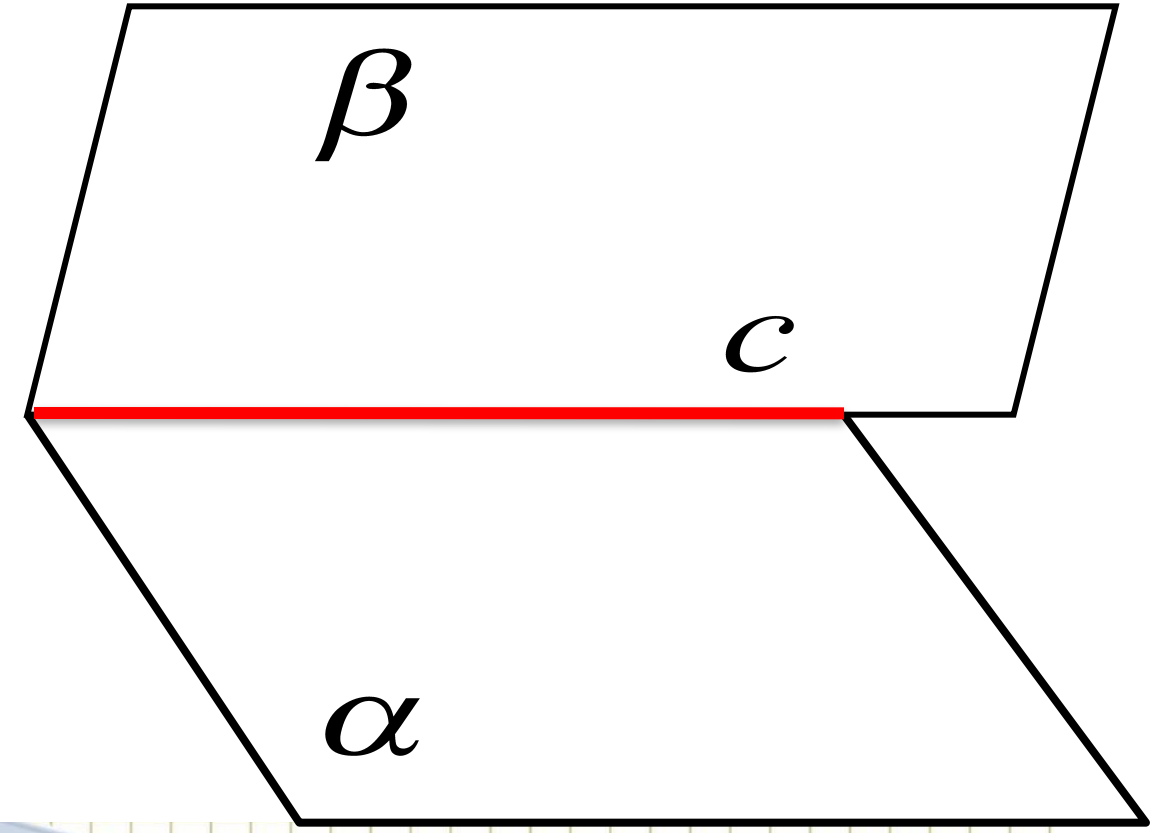

$$\alpha \cap \beta = c$$

В классе.

№1 (а,б), стр7

№2 (а)

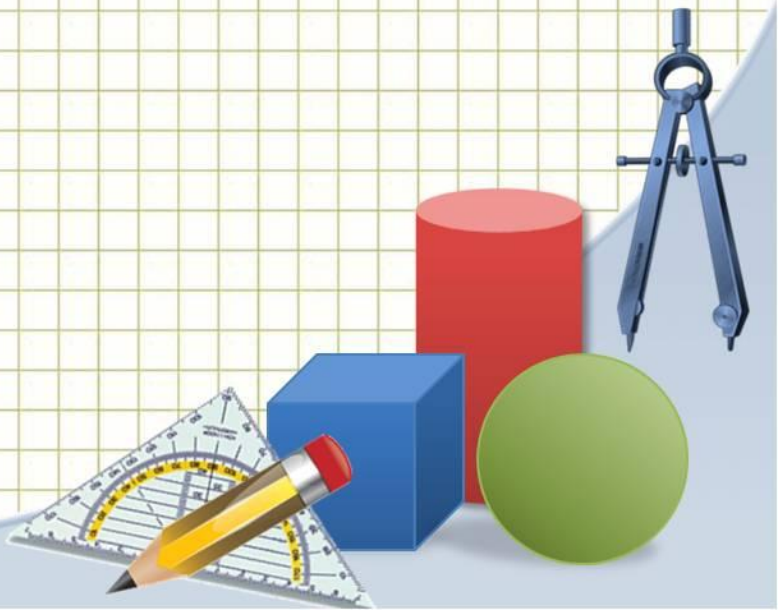

Домашнее задание.

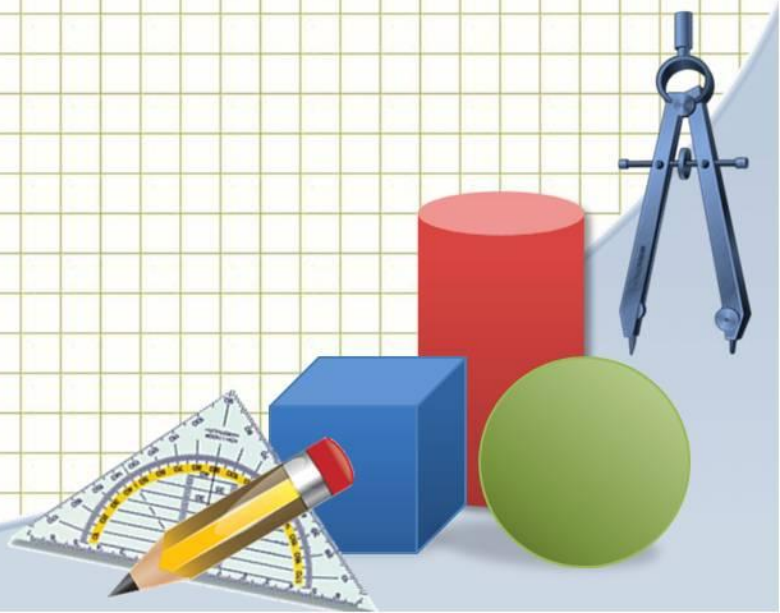

1. **Повторить аксиомы планиметрии.**
2. **Выучить аксиомы A_1-A_3.**
3. **Прочитать пункт 1-2.**
4. ***№ 1(в, г), стр7,***
5. ***№ 2 (б, д)), стр7.***

Следствия из аксиом

Теорема

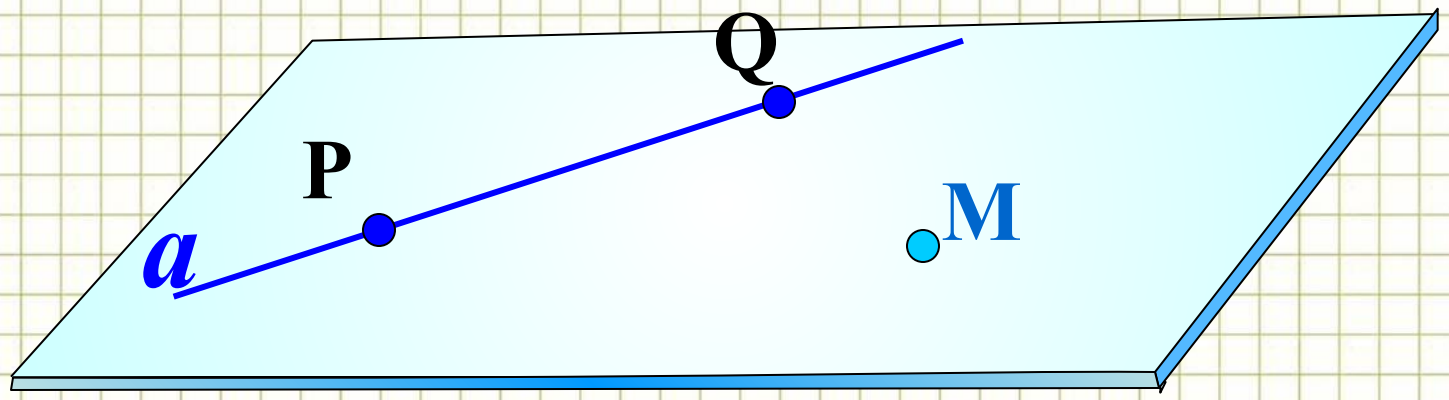

Через прямую и не лежащую на ней точку проходит плоскость, и притом только одна.

Теорема

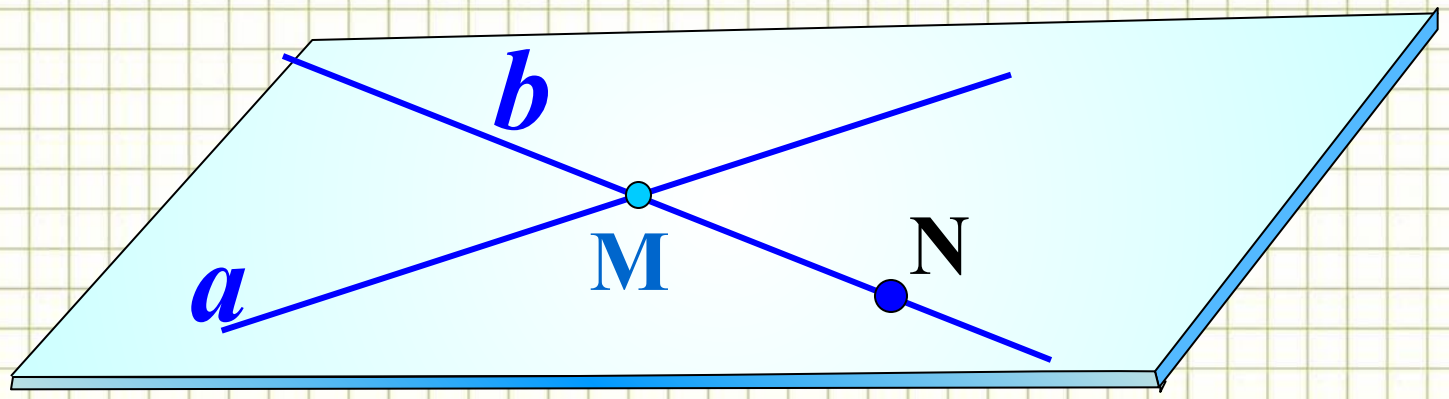

Через две пересекающиеся прямые проходит плоскость, и притом только одна

Задача 1

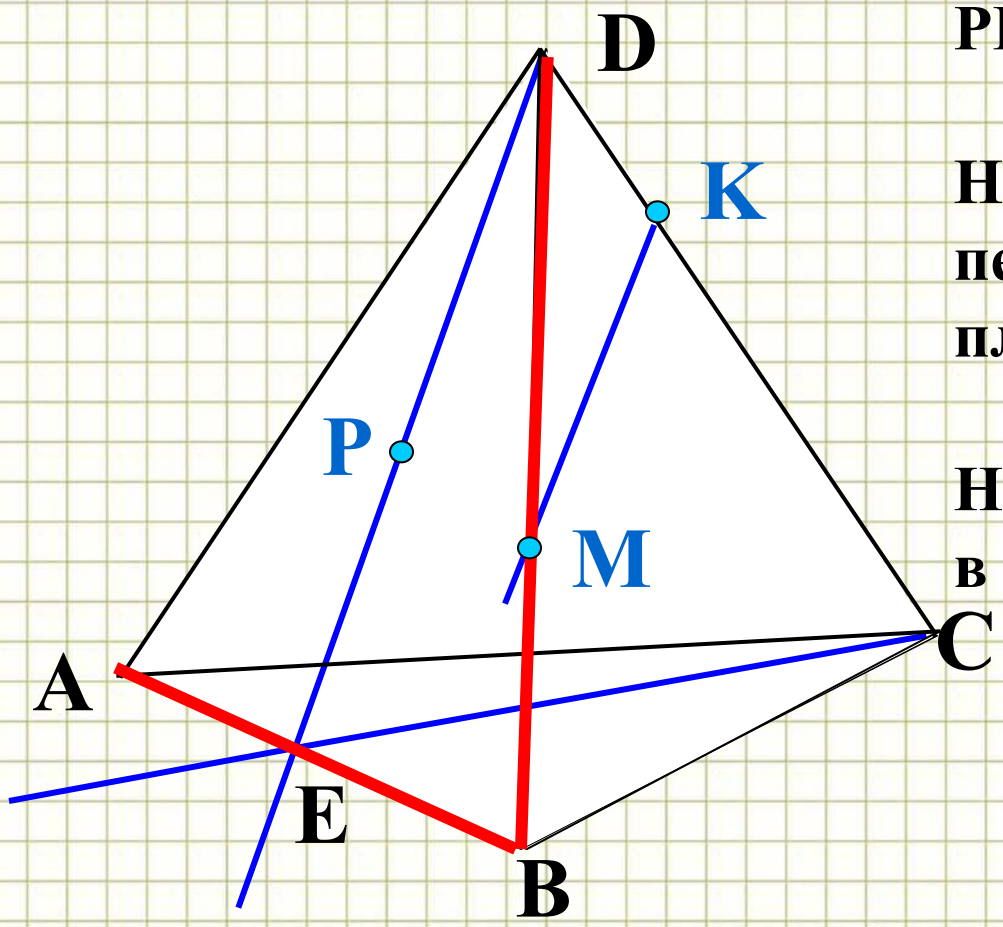

Назовите плоскости, в которых лежат прямые PE, MK, DB, AB, EC

Назовите точки пересечения прямой DK с плоскостью ABC

Назовите точки, лежащие в плоскостях ADB и DBC

Задача 2

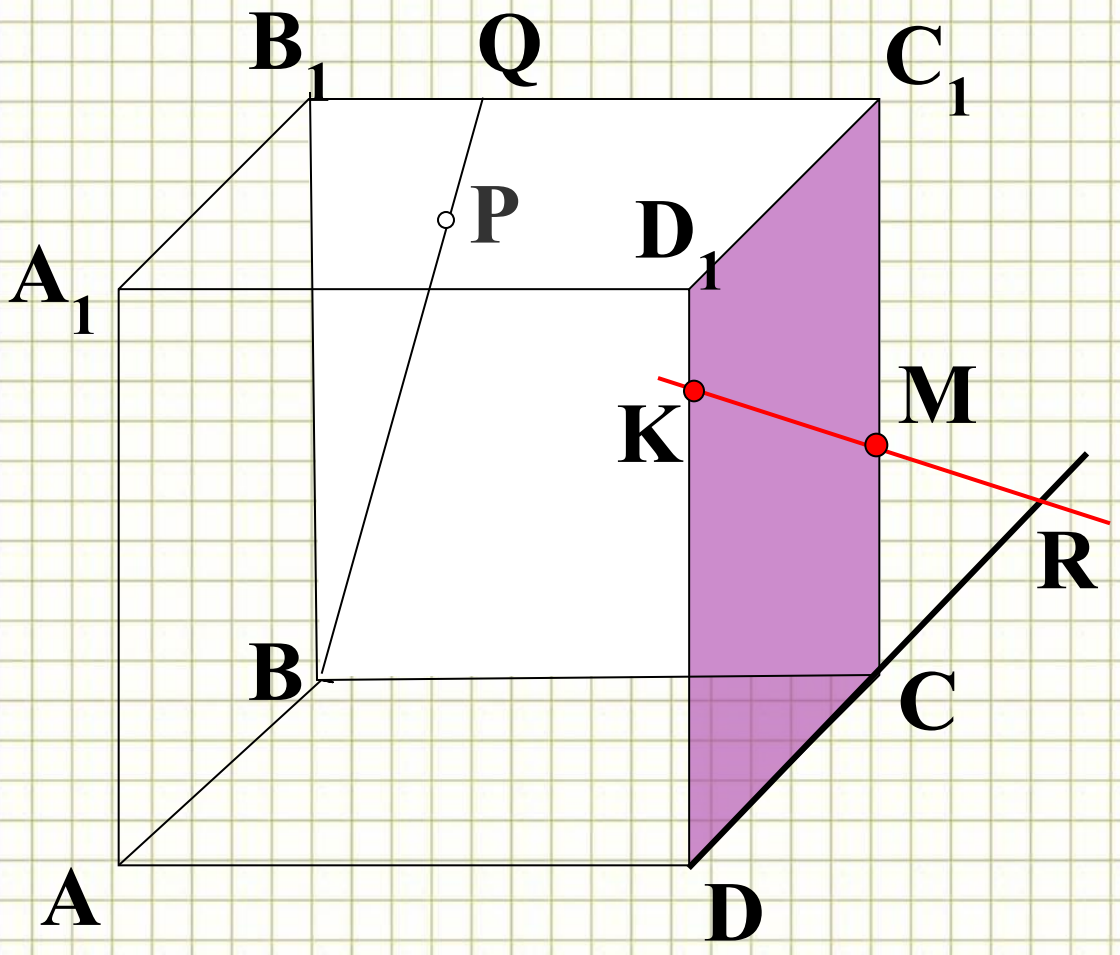

Назовите точки, лежащие в плоскостях DCC_1 и BQC

Назовите плоскости, в которых лежит прямая AA_1

Интернет-ресурсы

1. http://gym1.ucoz.ru/load/1-1-0-145. Источник шаблона: *Ранько Елена Алексеевна учитель начальных классов МАОУ лицей №21 г. Иваново*
2. Циркуль: http://www.daviddarling.info/images/compasses.jpg
3. Карандаш: http://www.proshkolu.ru/content/media/pic/std/3000000/2240000/2239093-7acd9447b354cc7e.gif
4. Угольник-транспортир: http://p.alejka.pl/i2/p_new/25/38/duza-ekierka-geometryczna-z-uchwytem-rotring-14-cm_0_b.jpg
5. Фон «тетрадная клетка»: http://radikal.ua/data/upload/49112/4efc3/3bd0a3d6bb.jpg
6. http://nsportal.ru/ap/ap/drugoe/2012/04/20/prezentatsiya-po-teme-stereometriya

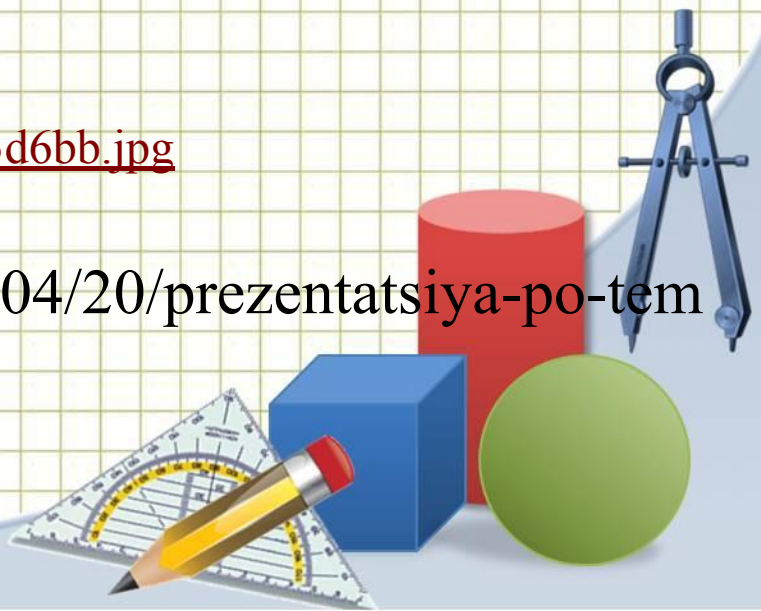

Литература

1. Геометрия. Учебник для 10-11 классов общеобразовательной школы, Атанасян Л.С., Бутузов В.Ф. и др., издательство: "Просвещение" 2002г

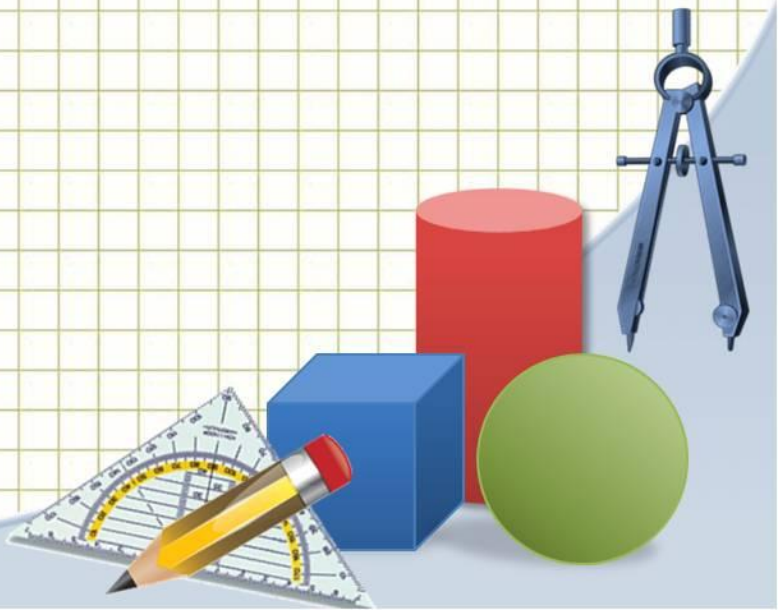