Викторина

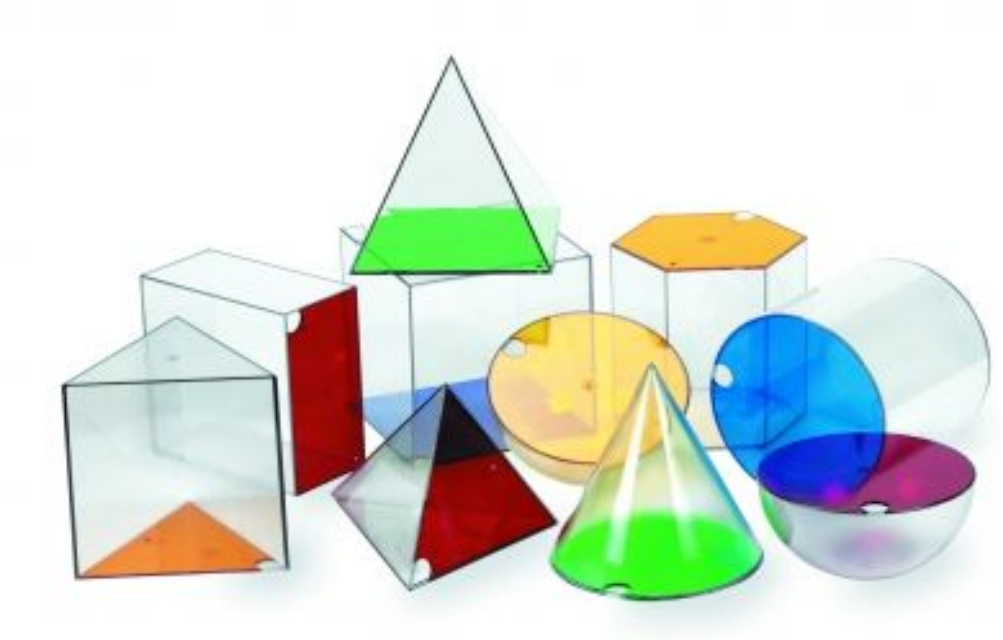

СТЕРЕОМЕТРИЯ

Тело, полученное вращением прямоугольного треугольника вокруг одного из его катетов ?

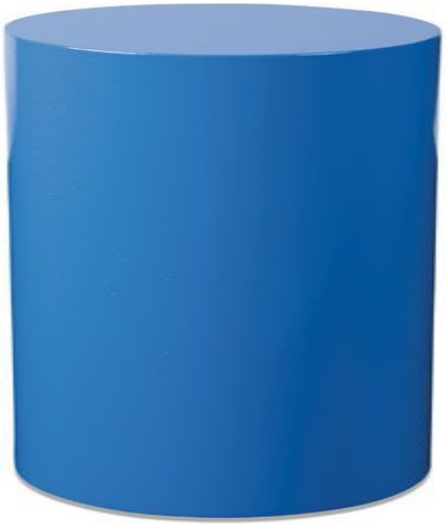

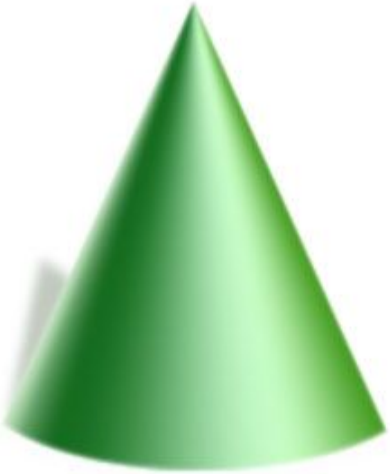

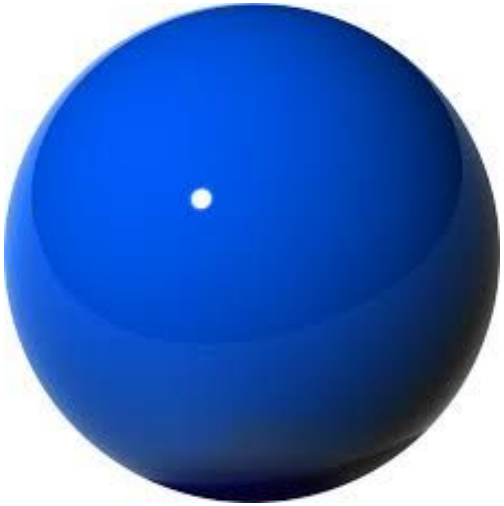

Неверно

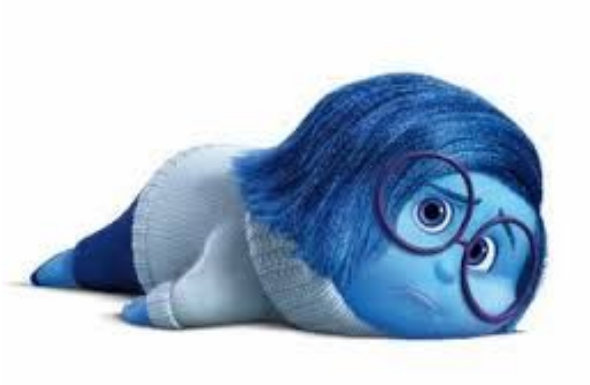

вернись

Верно

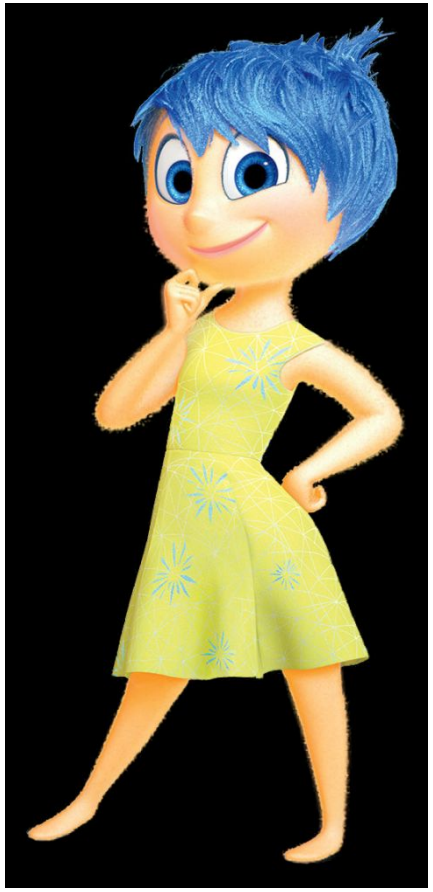

дальше

Высота боковой поверхности цилиндра?

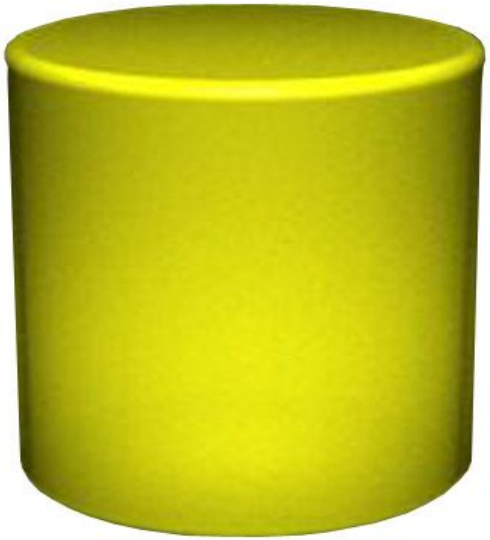

АПОФЕМА

СЕКУЩАЯ

ОБРАЗУЮЩАЯ

НЕВЕРНО

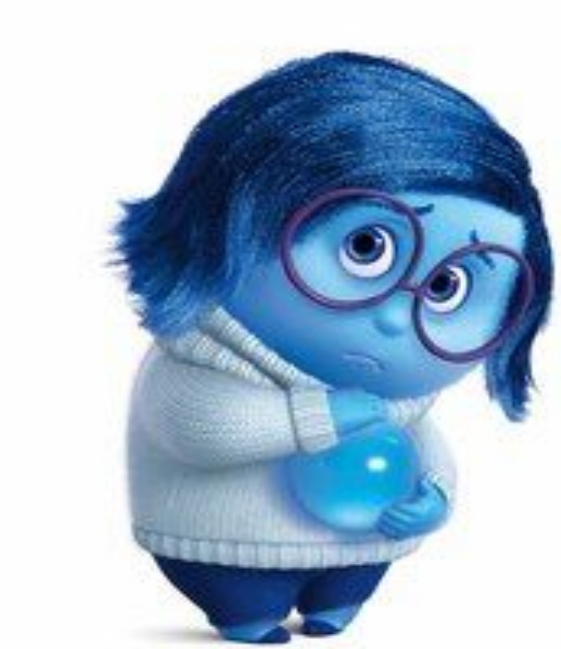

вернись

ВЕРНО

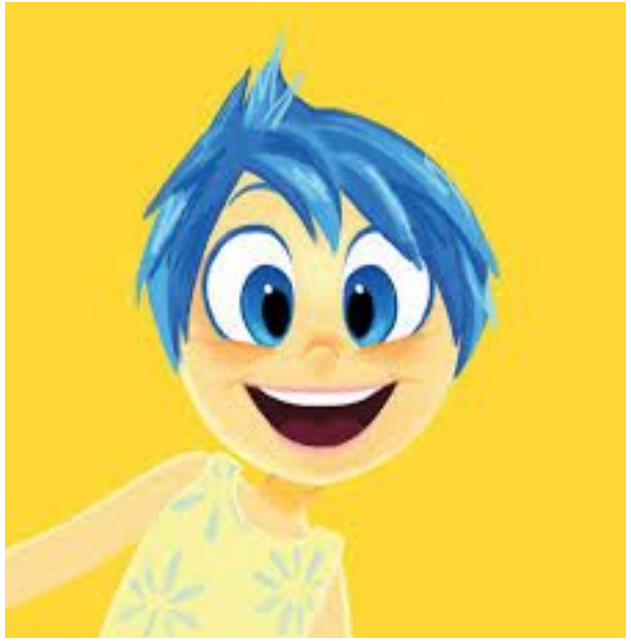

дальше

Найди ИКОСАЭДР

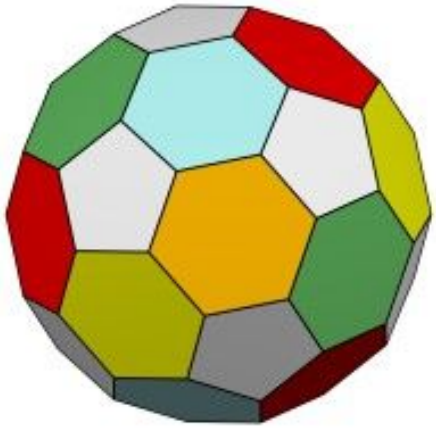

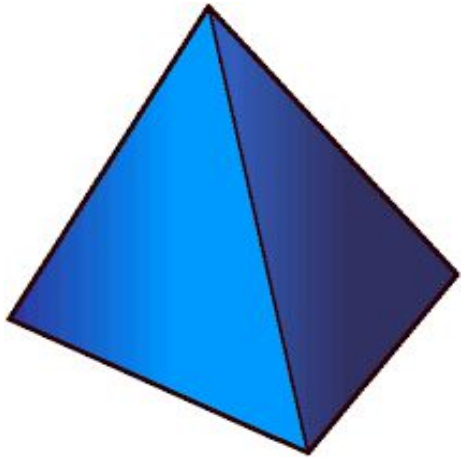

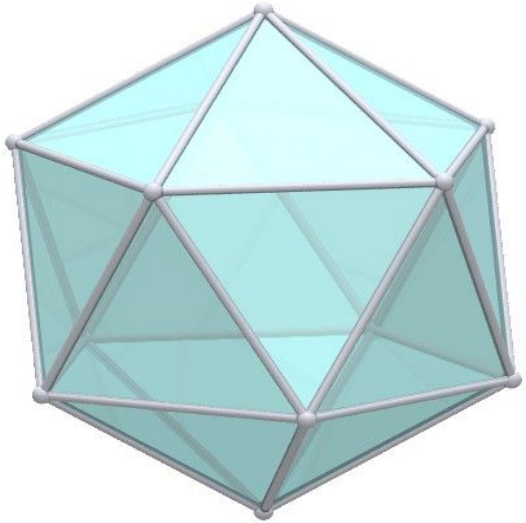

НЕВЕРНО

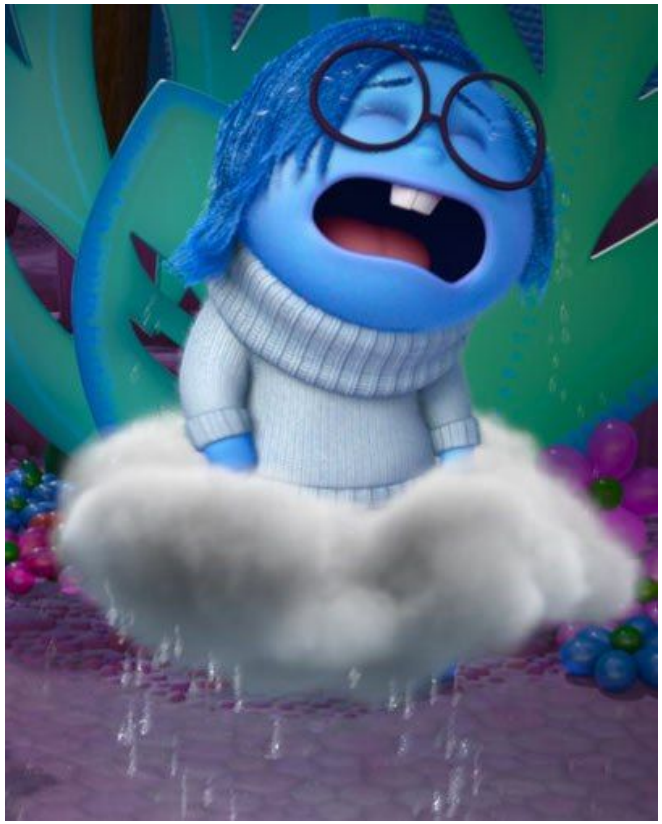

ВЕРНИСЬ

ВЕРНО

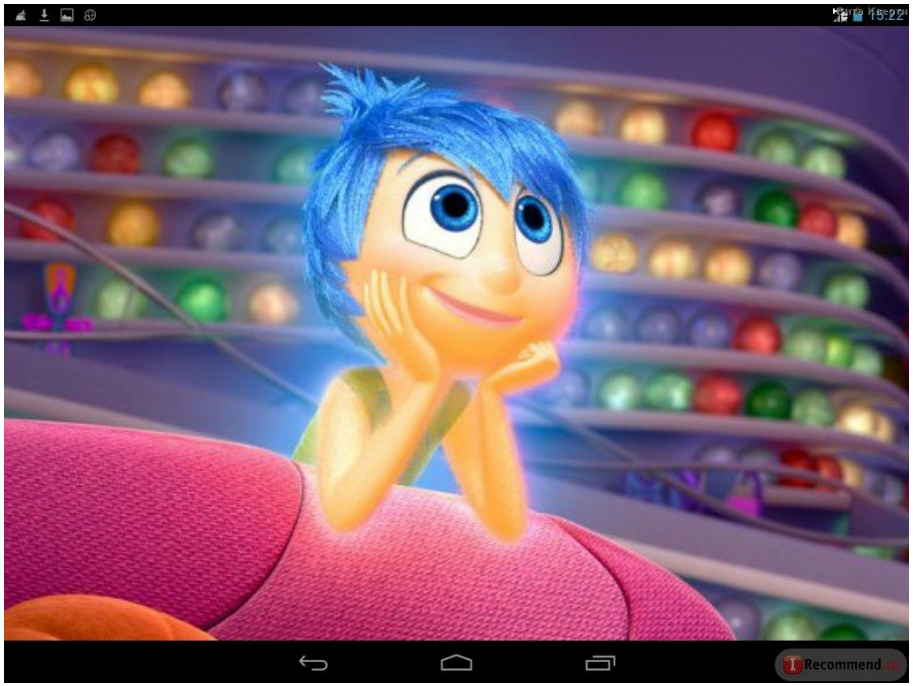

ДАЛЬШЕ

ФИГУРА, СОСТОЯЩАЯ ИЗ ВСЕХ ТОЧЕК ПЛОСКОСТИ, РАВНОУДАЛЕННЫХ ОТ ДАННОЙ?

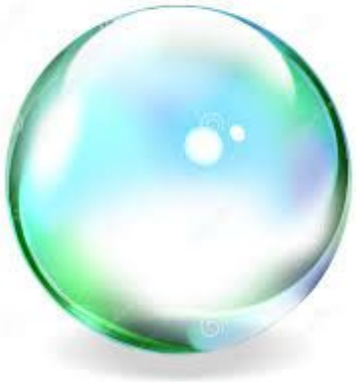

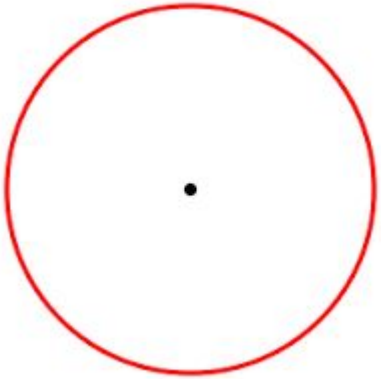

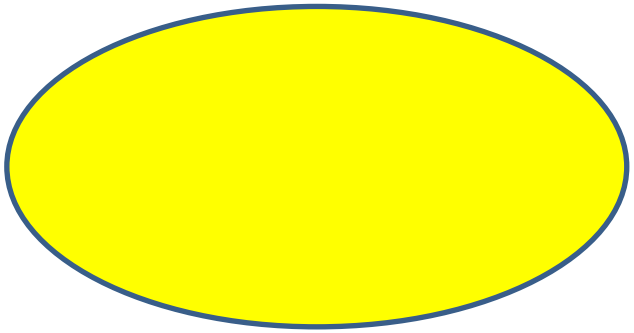

НЕВЕРНО

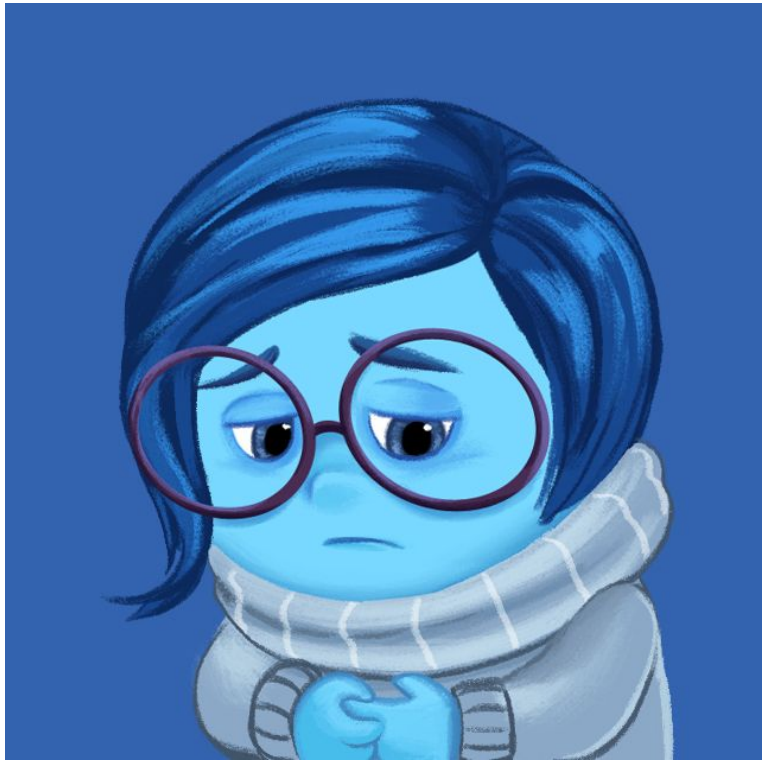

ВЕРНИСЬ

ВЕРНО

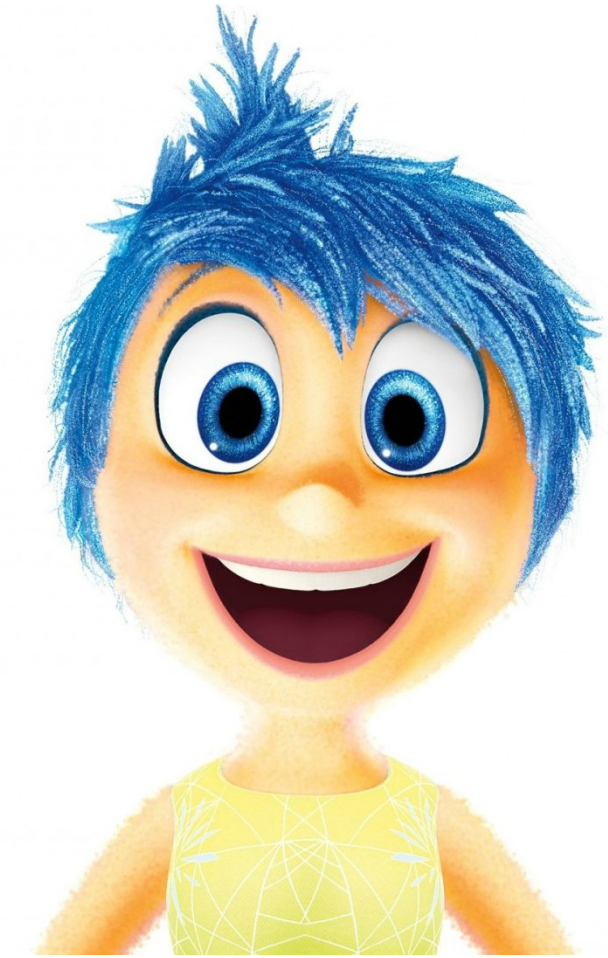

ДАЛЬШЕ

ВЫСОТА БОКОВОЙ ГРАНИ ПРАВИЛЬНОЙ ПИРАМИДЫ?

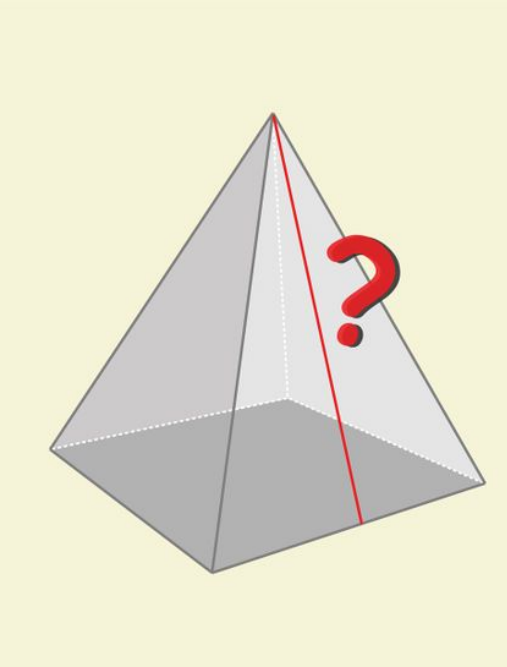

ОБРАЗУЮЩАЯ

АПОФЕМА

ДИАМЕТР

НЕВЕРНО

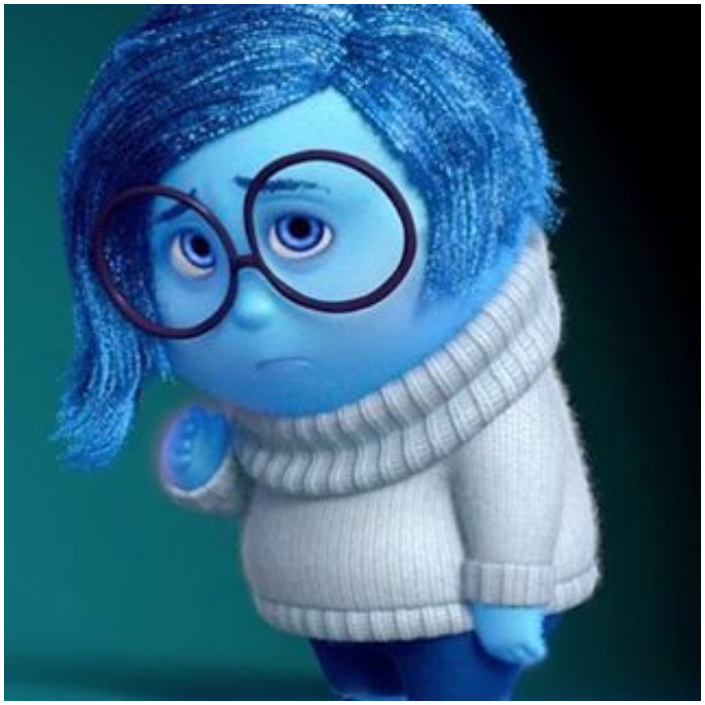

ВЕРНИСЬ

ВЕРНО

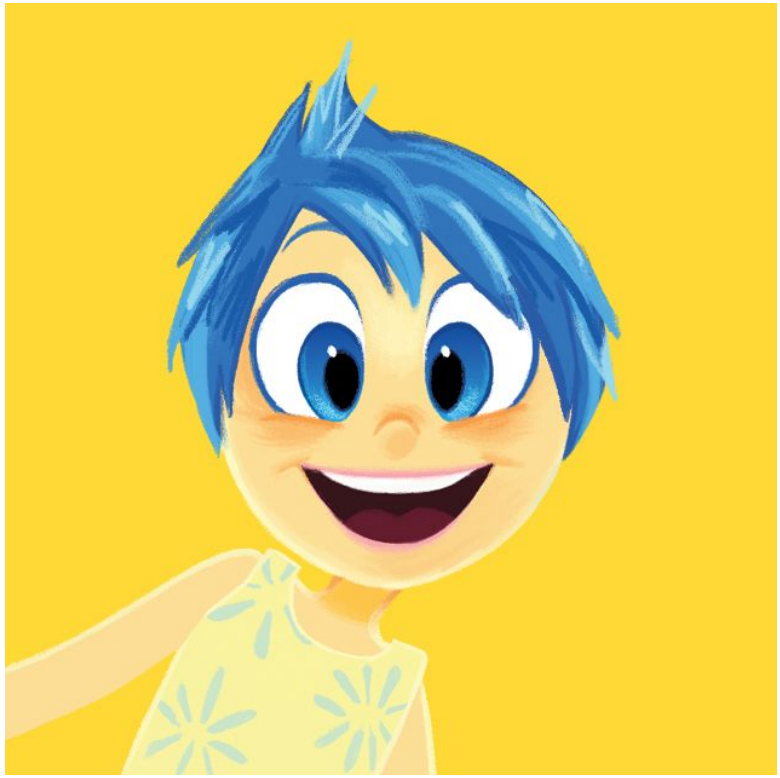

ДАЛЬШЕ

ФИНИШ

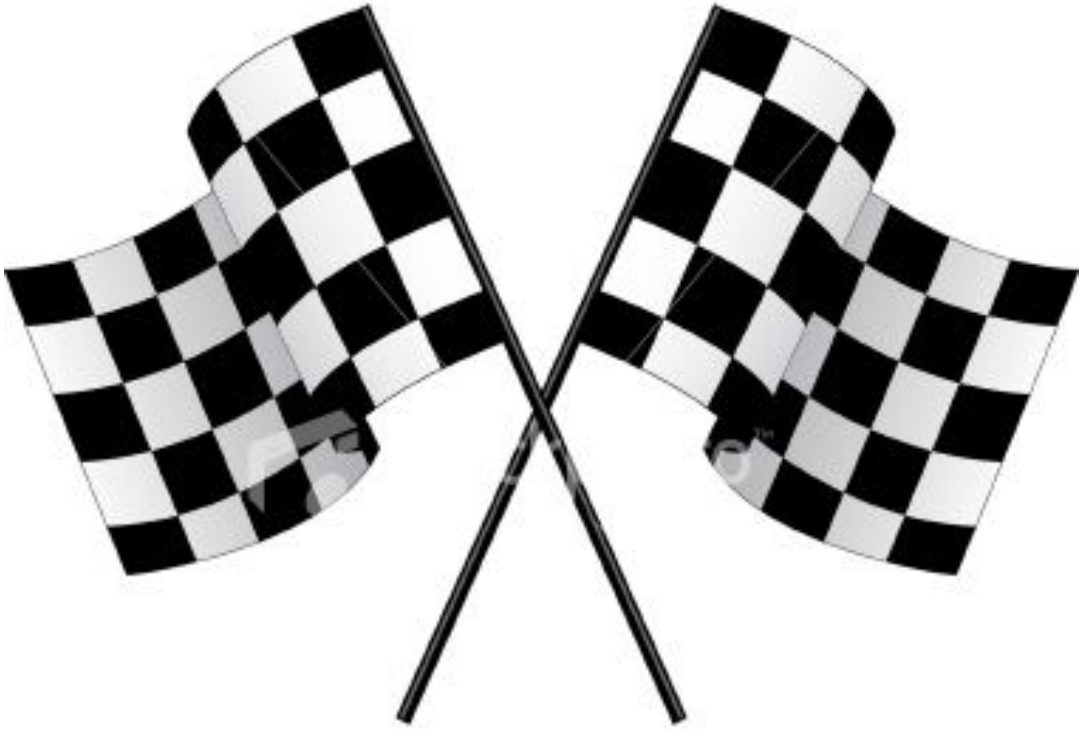