Игра по геометрии для учащихся 8-х классов «Четырёхугольники»

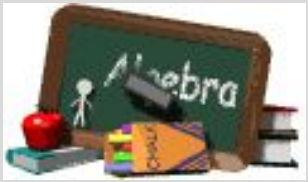

Нечаева И.Ю.
учитель математики
ГБОУ СОШ № 291

параллелограмм	прямоугольник	ромб	трапеция
100	100	100	100
200	200	200	200
300	300	300	300
400	400	400	400

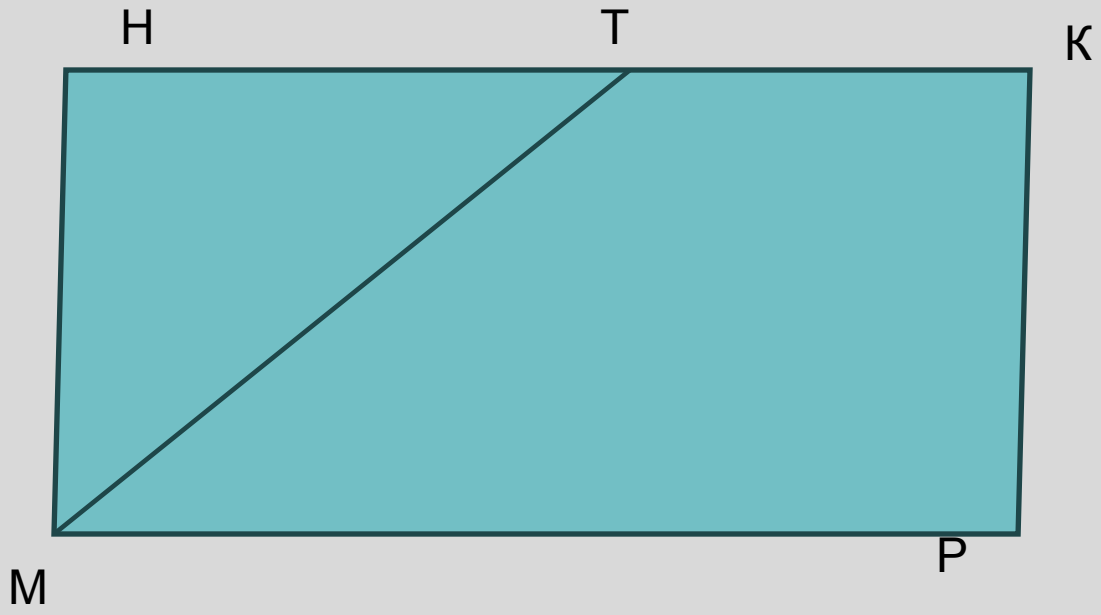

На рисунке МНКР – параллелограмм, МТ – биссектриса угла НМР, НТ = 6 см, ТК = 4 см. Найти периметр параллелограмма

25 см

32 см

16 см

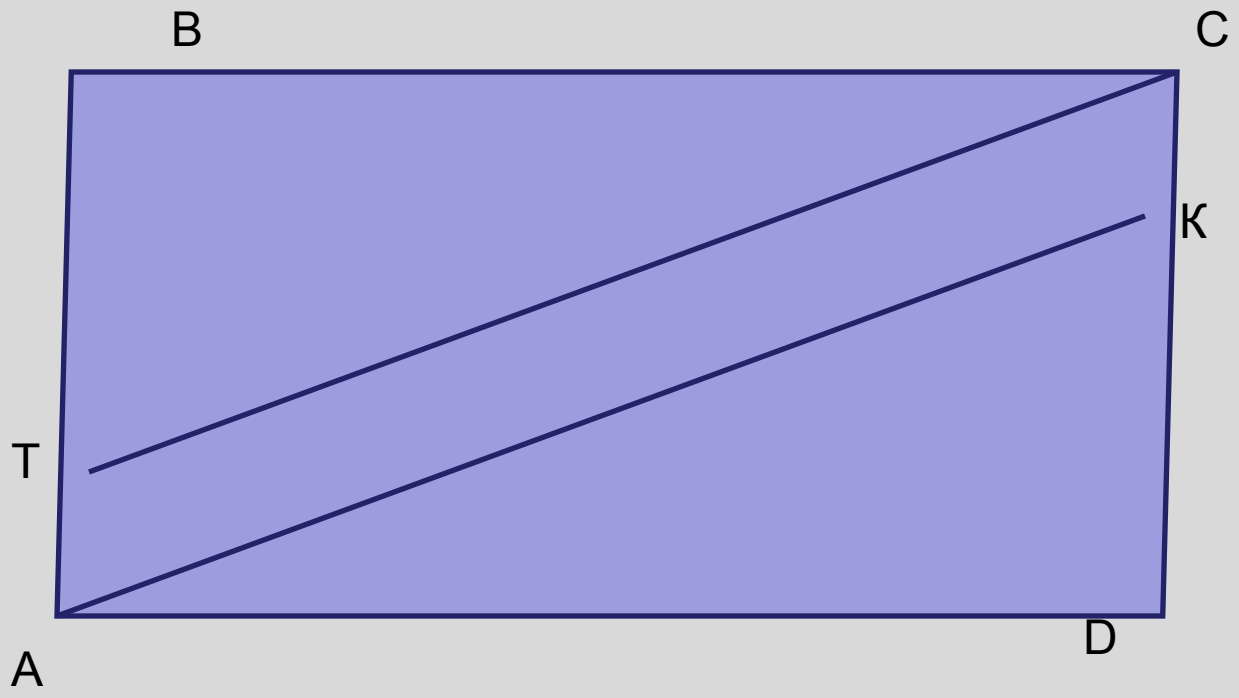

На рисунке ABCD- параллелограмм, BT = DK. Доказать, что ATCK - параллелограмм

Вне параллелограмма ABCD проведена прямая, параллельная диагонали AC и пересекающая продолжения сторон AB, CD, Adи BC соответственно в точках E, F, K и L. Доказать, что EK = FL

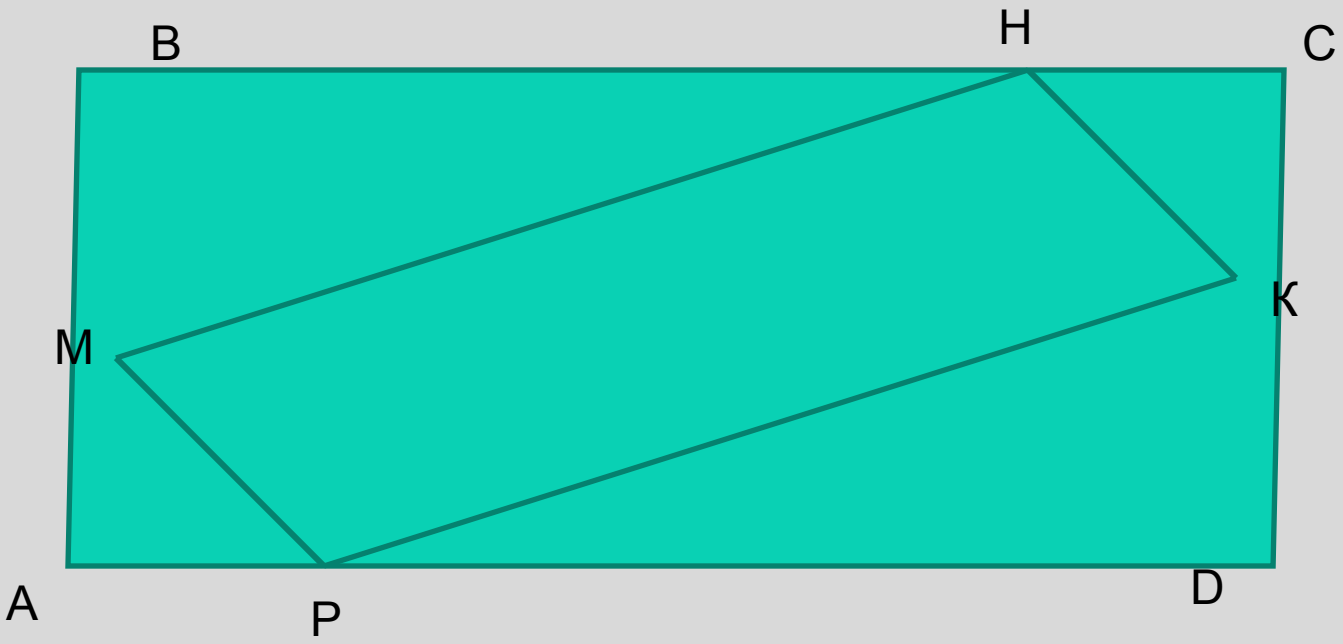

На рисунке ABCD – параллелограмм,
AP = AM = CH = CK.
Доказать, что MHKP - параллелограмм

В прямоугольнике ABCD угол BAC равен 35°. Найдите угол между диагоналями прямоугольника

110°

150 °

70 °

Найти периметр прямоугольника, изображённого на рисунке, если РН = 6 м, угол ОНК равен 45°

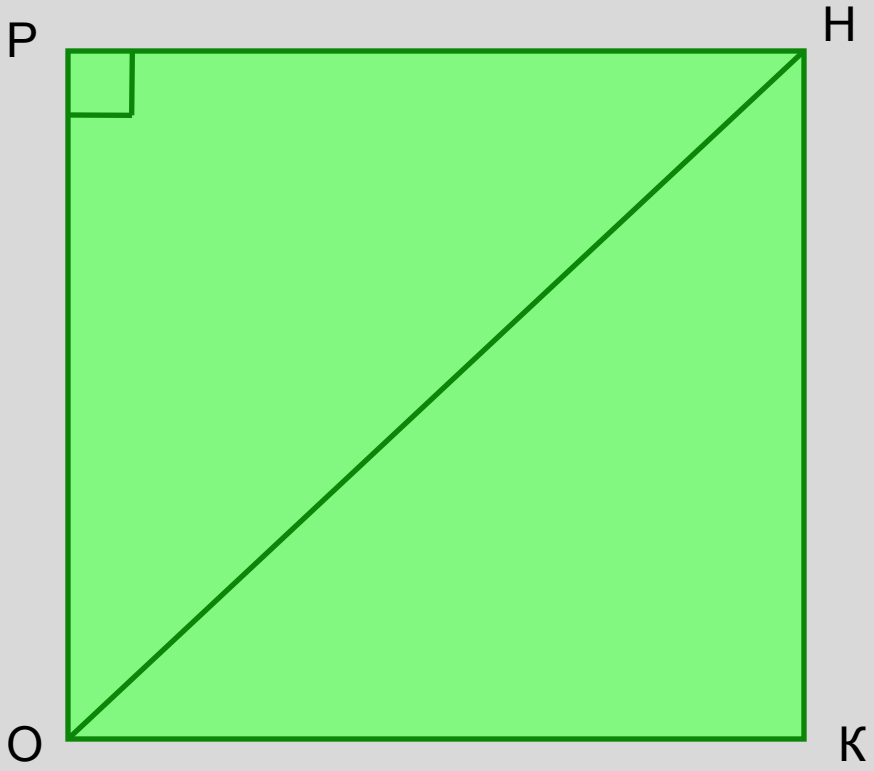

24 см

12 см

36 см

Построить прямоугольник по стороне и углу между этой стороной и диагональю

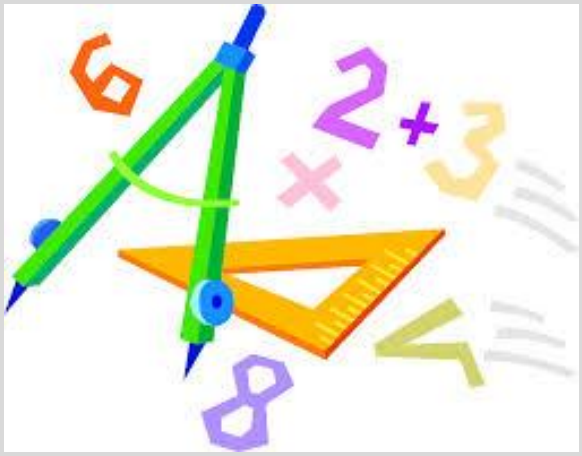

Перпендикуляр, опущенный из вершины угла А прямоугольника ABCD на не проходящую через эту вершину диагональ, делит её в отношении 1:3, считая от вершины В. Диагональ равна 6 см. Найти расстояние от точки пересечения диагоналей до большей стороны

2 см

3 см

1,5 см

Найти углы ромба, если угол ODC равен 60°

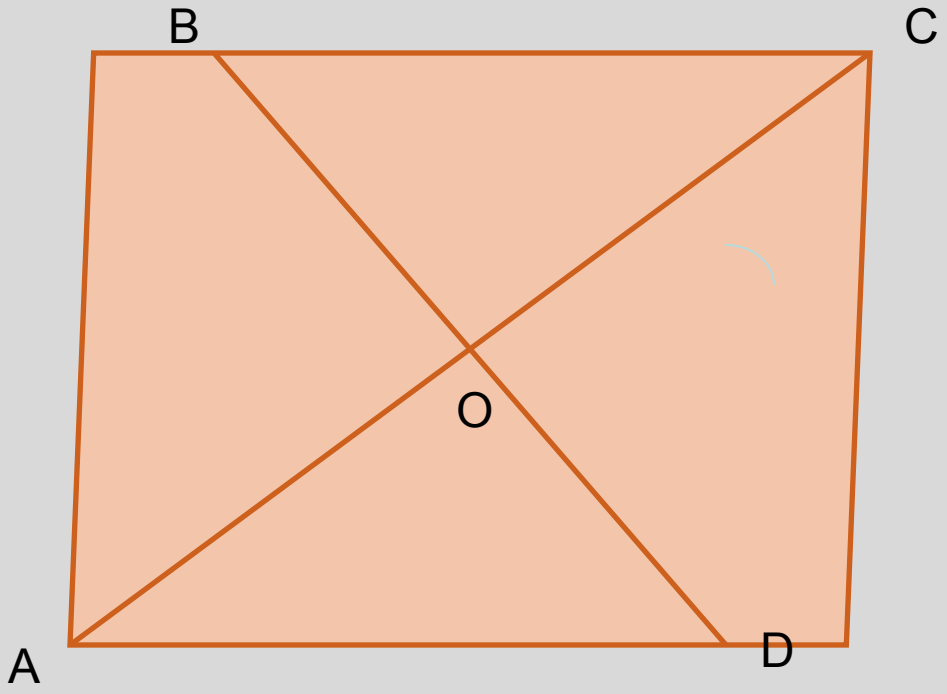

120, 60, 120, 60

110, 70, 110, 70

100, 80, 100, 80

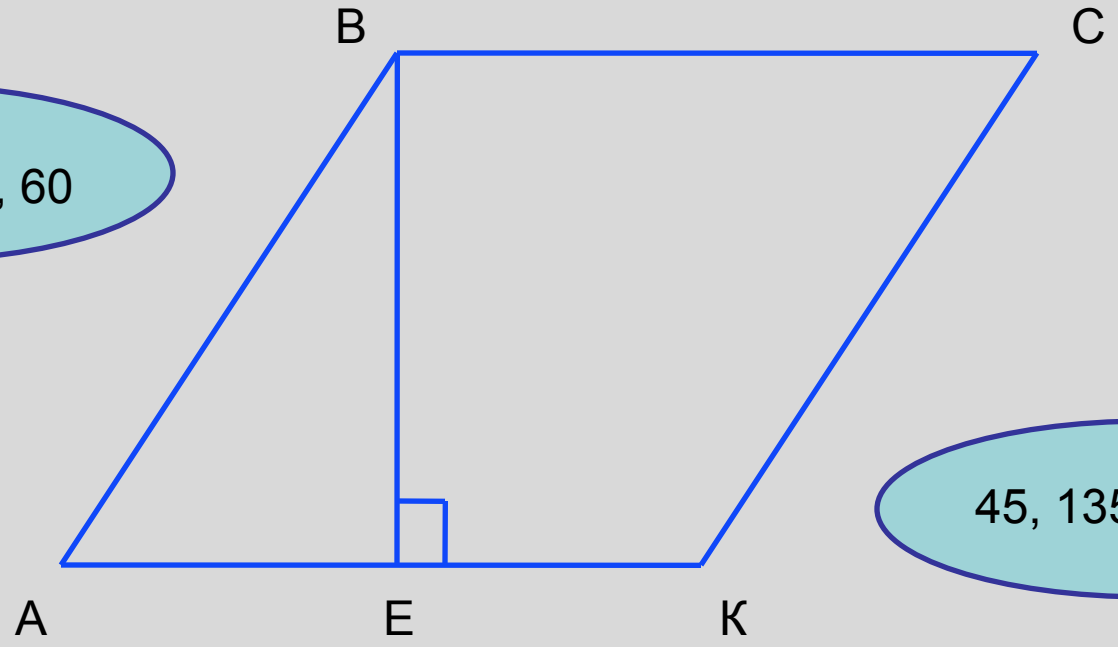

Найдите углы ромба АВСК, если АЕ = ЕК, ВЕ перпендикулярно АК.

120, 60, 120, 60

45, 135, 45, 135

110, 70,110,70

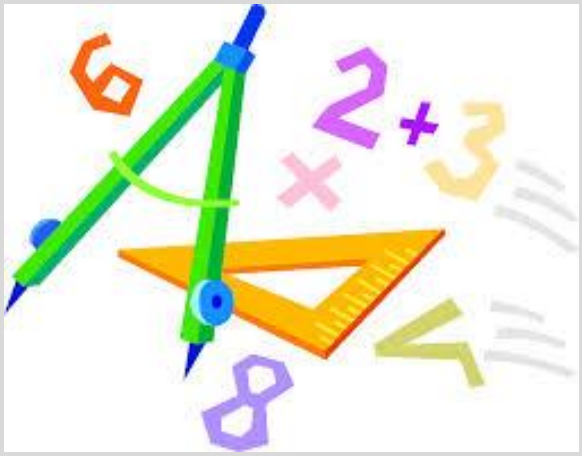

Построить ромб по стороне и одной из диагоналей

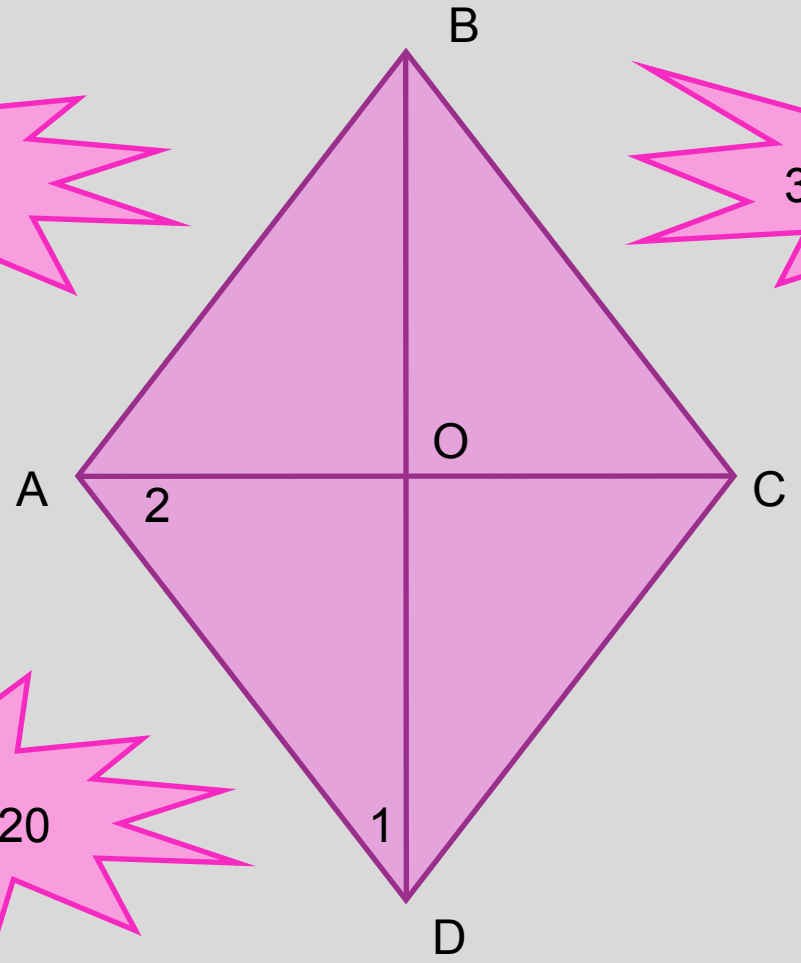

Найдите углы ромба ABCD, если $\angle 1 : \angle 2 = 1 : 4$

44,136,44,136

36, 144,36,144

60,120,30,120

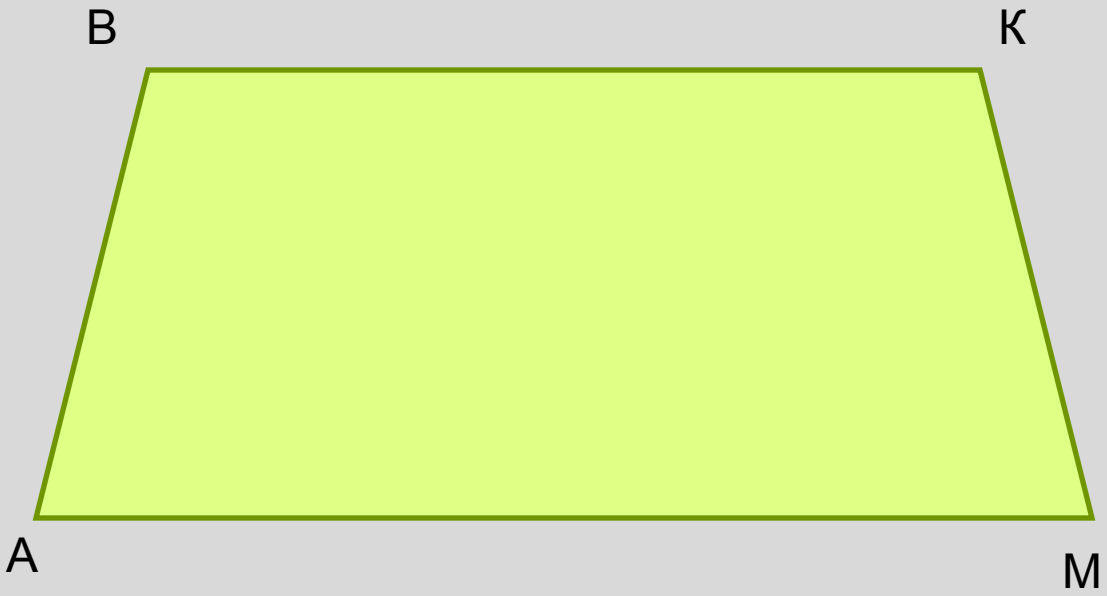

Найти углы В и М трапеции АВКМ, если угол А равен 75°, угол К равен 100°

70, 110

80, 105

150, 80

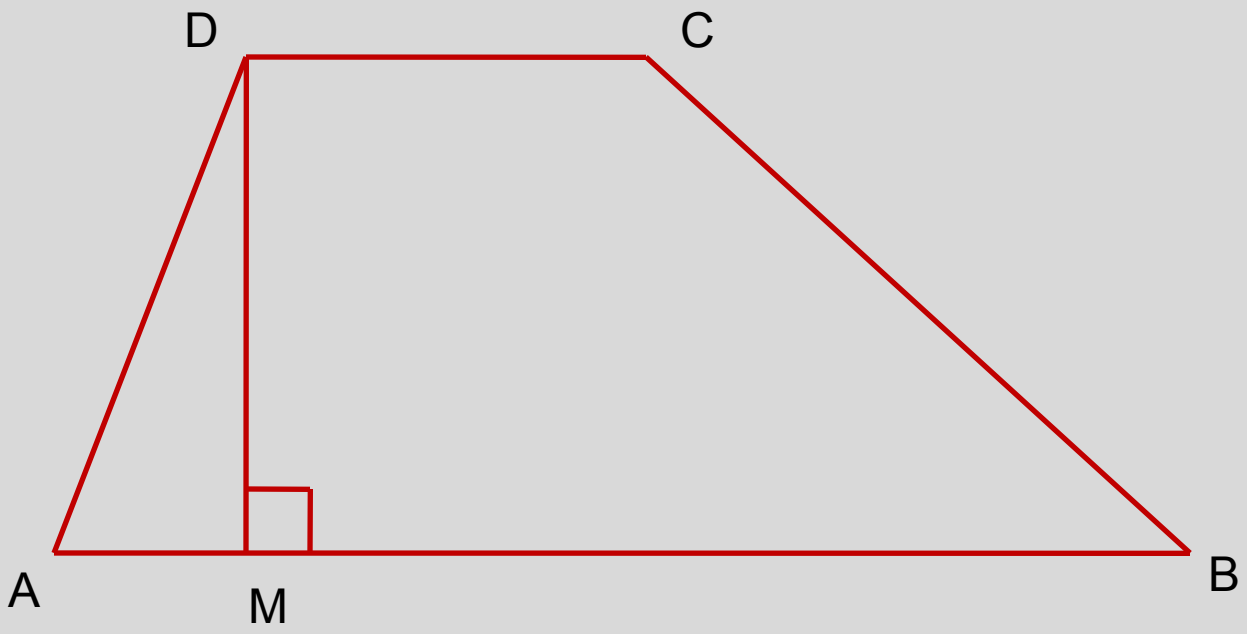

Найти периметр трапеции ABCD, если DC = 4, DM – высота, DM = 12, BC = 20, AB = 25

67

74

64

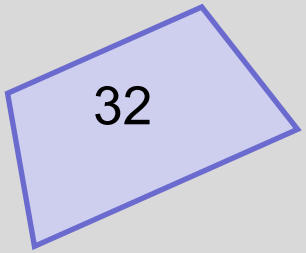

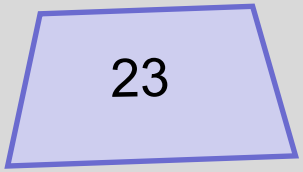

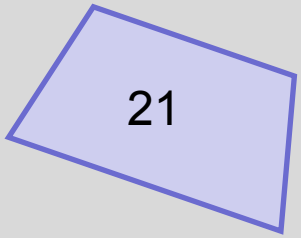

В трапеции ABCD AD – большее основание. Через вершину B проведена прямая, параллельная CD до пересечения с AD в точке E. Периметр треугольника ABE равен 17 см, а BC = 3 см. Найти периметр трапеции

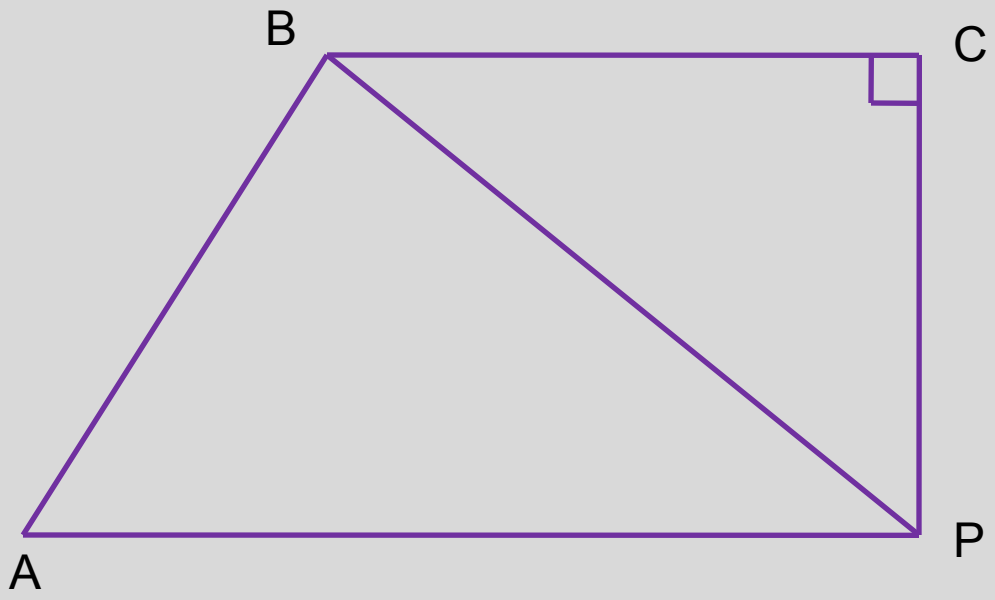

В трапеции ABCP угол ABC равен 135°, а угол BPC равен 45°, AP = 30 м. Найти меньшее основание

25

15

20