Анализ геометрических высказываний №1

8 класс

УМК: Атанасян Л.С. и др.

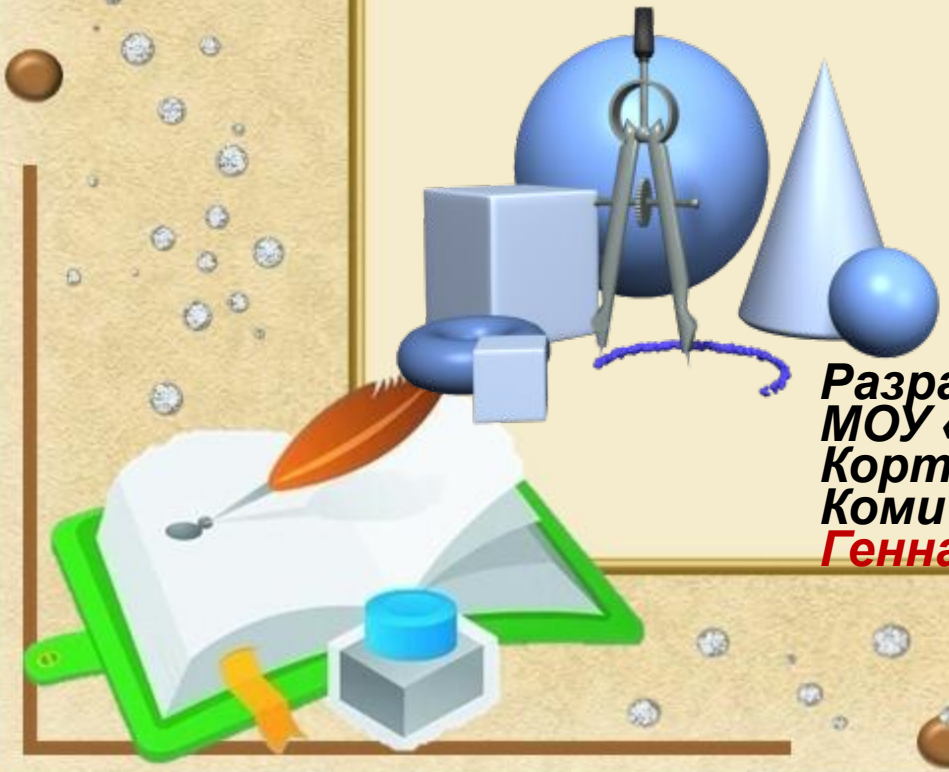

Разработано учителем математики МОУ «СОШ» п. Аджером Корткеросского района Республики Коми Мишариной Альбиной Геннадьевной

Укажите номера **верных** утверждений

1). Биссектриса равнобедренного треугольника, проведённая из вершины, противолежащей основанию, делит основание на две равные части.

2). В любом прямоугольнике диагонали взаимно перпендикулярны.

3). Для точки, лежащей на окружности, расстояние до центра окружности равно радиусу.

Укажите номера **верных** утверждений

1). Центры вписанной и описанной окружностей равностороннего треугольника совпадают.

2). Существует квадрат, который не является ромбом.

3). Сумма углов любого треугольника равна 180°

Какие из следующих утверждений верны?

1). Если угол острый, то смежный с ним угол также является острым.

2). Диагонали квадрата взаимно перпендикулярны.

3). В плоскости все точки, равноудалённые от заданной точки, лежат на одной окружности.

Укажите номера **верных** утверждений

1).Если угол равен 45°, то вертикальный с ним угол равен 45°.

2). Любые две прямые имеют ровно одну общую точку.

3). Через любые три точку проходит ровно одна прямая.

4). Любая высота равнобедренного треугольника является его биссектрисой.

Какие из следующих утверждений верны?

1). Если при пересечении двух прямых третьей прямой соответственные углы равны 65°, то эти две прямые параллельны.

2). Любые две прямые имеют не менее одной общей точки.

3). Через любую точку проходит более одной прямой.

4). Любые три прямые имеют не менее одной общей точки

Проверим результаты

1). 13
2). 13
3). 23
4). 1
5). 13

Отметка выставляется по количеству правильно выполненных заданий.

Источники информации

- http://pskov-oboi.ru/a/upload/wares/935821.jpg
- https://avatanplus.com/files/resources/original/5c911e4c759da16996de5ac2.png
- https://www.cncnki.com/d/file/zixun/2018-04-26/bd206efb4662fcf9c10fe121d261da80.jpg
- http://orig09.deviantart.net/920b/f/2013/139/4/c/diamantes_png_by_editionsvicuu-d65vhrj.png
- Автор шаблона: **Осипова М.И.**
- А.Г. Мерзляк, В.Б. Полонский, Е.М. Рабинович, М.С. Якир. : Геометрия: 8 класс : учебник для учащихся общеобразовательных организаций./ - М.: Вентана-Граф, 2018
- Математика геометрия . Подготовка к ОГЭ. Издательство Лицей 2016 год
- Сайт «Решу ОГЭ» / https://oge.sdamgia.ru
- Картинка/ http://www.playcast.ru/uploads/2017/03/04/21876114.png