Параллелограмм

Урок 4

- Какая фигура называется параллелограммом?
- Постройте его.
- Какие частные случаи параллелограммов вы знаете?
- Постройте их.

Прямоугольник

Ромб

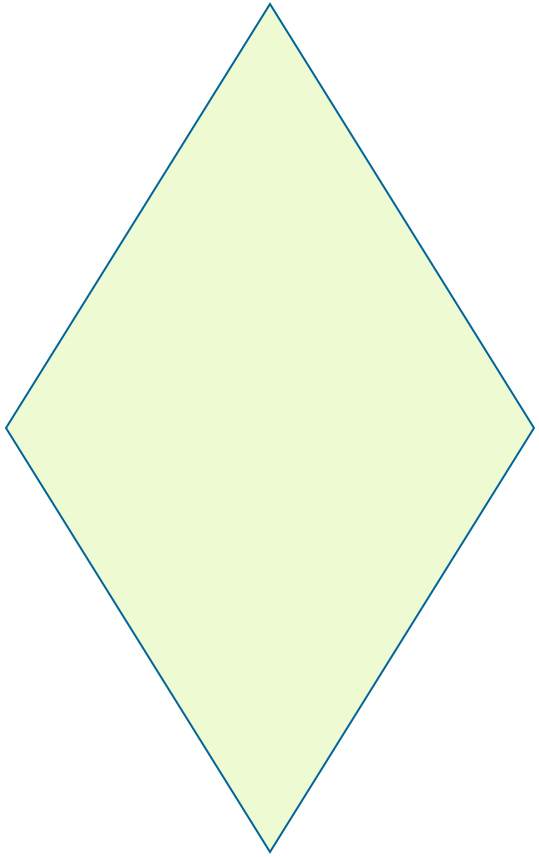

Квадрат

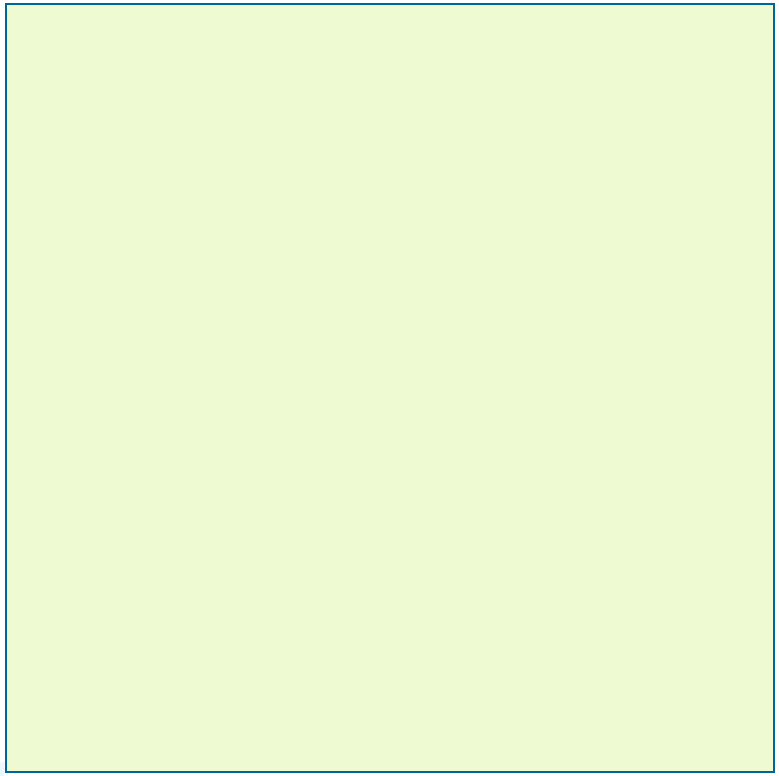

Диагональ

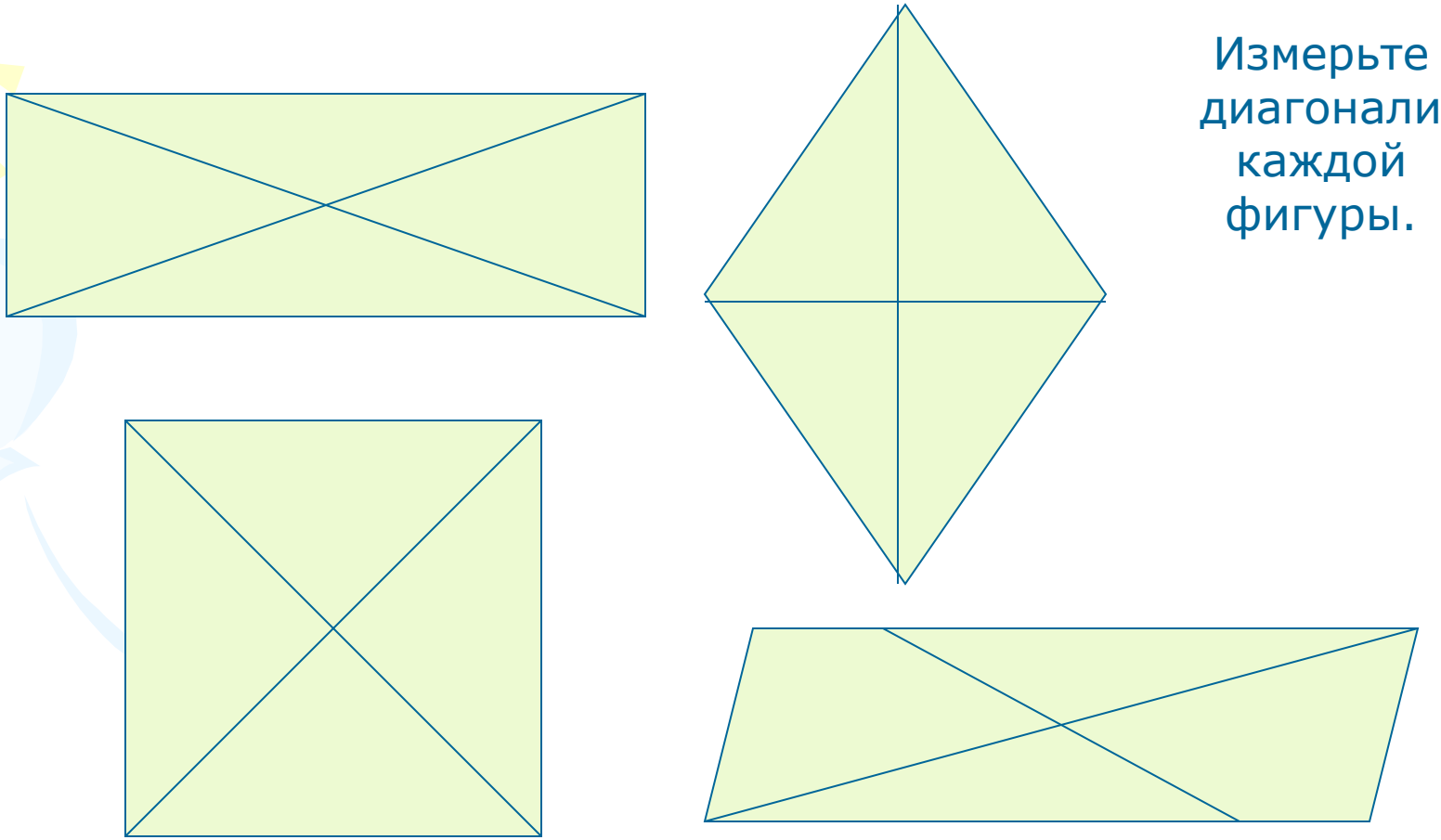

Измерьте диагонали каждой фигуры.

Решение задач

- Задача стр. 99
- Вырежьте прямоугольник стр. 99
- Текст стр. 99 последний абзац (золотое сечение)
- Найти в Интернете изображение Парфенона.

Домашнее задание

- П. 21 стр. 96-101
- Задача стр. 101