ВТОРОЙ ПРИЗНАК РАВЕНСТВА ТРЕУГОЛЬНИКОВ

7 КЛАСС

Цели урока:

- изучить второй признак равенства треугольников;
- научиться применять признак при решении задач.

Теорема:

Если сторона и два прилежащих к ней угла одного треугольника соответственно равны стороне и двум прилежащим к ней углам другого треугольника, то такие треугольники равны.

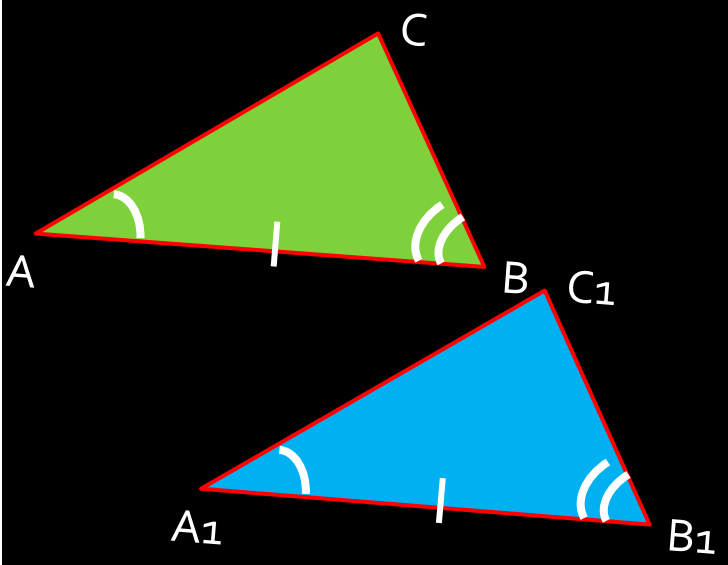

Дано: $\triangle ABC$, $\triangle A_1B_1C_1$

$AB = A_1B_1$

$\angle A = \angle A_1$

$\angle B = \angle B_1$

Доказать:

$\triangle ABC = \triangle A_1B_1C_1$

Доказательство:

1. Наложим $\triangle ABC$ на $\triangle A_1B_1C_1$ так, чтобы вершина A совместилась с вершиной A_1, сторона AB с равной стороной A_1B_1, а вершины C и C_1 оказались по одну сторону от прямой A_1B_1
2. Т. к. угол A равен углу A_1 и угол B равен углу B_1, то лучи равных углов, и вершины C и C_1 совпадут
3. Значит, $\triangle ABC$ наложится на $\triangle A_1B_1C_1$, т. е. $\triangle ABC = \triangle A_1B_1C_1$

Решение задач

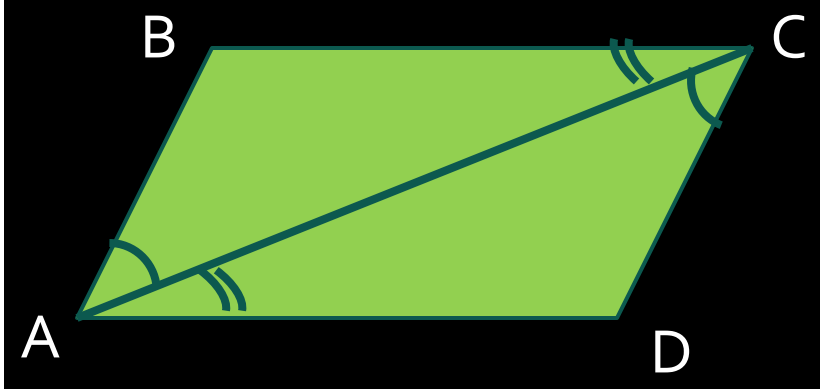

Доказать равенство
△ABC и △CDA

Решение задач

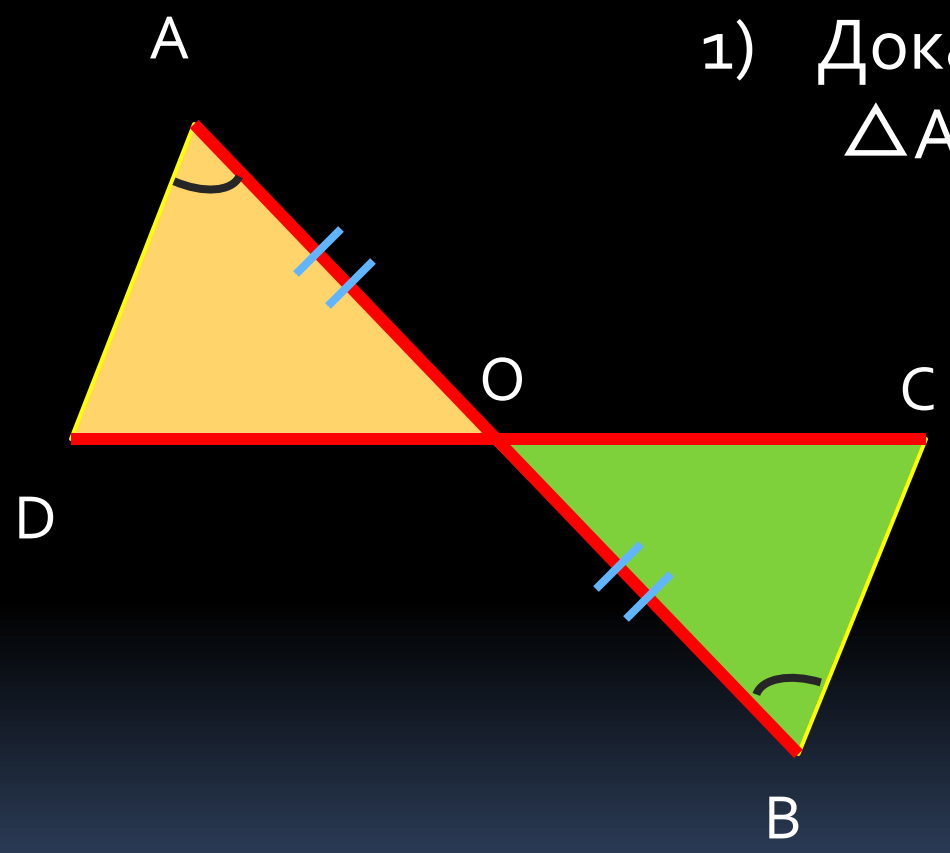

1) Доказать равенство △AOD и △BOC

2) Найти BC и CO, если OD = 23 см и DA = 30 см

Решение задач

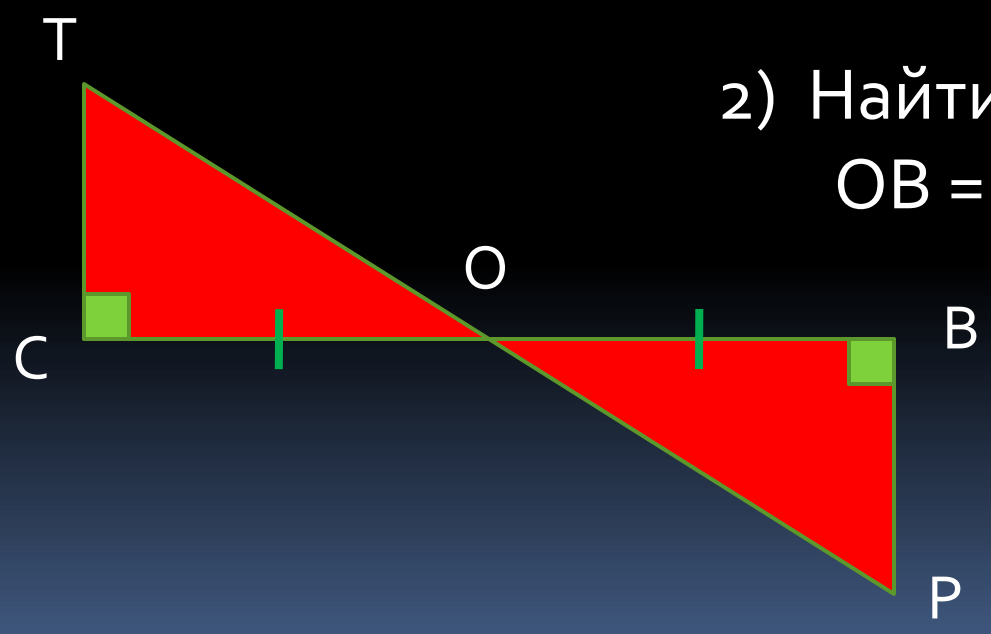

1) Доказать равенство
△TCO и △PBO

2) Найти OC и TC, если
OB = 5 дм и BP = 30 см

Домашнее задание:

П.19 стр. 38-39 (теорема+доказательство)

№124, №129, №130.

Рефлексия:

- знаю
  - я
- умею
  - я
- Не могу
  - я

Мое пожелание:

«Если вы хотите научиться плавать, то смело входите в воду, а если хотите научиться решать задачи, то решайте их».