ПЛОЩАДЬ, ЕДИНИЦЫ ПЛОЩАДИ

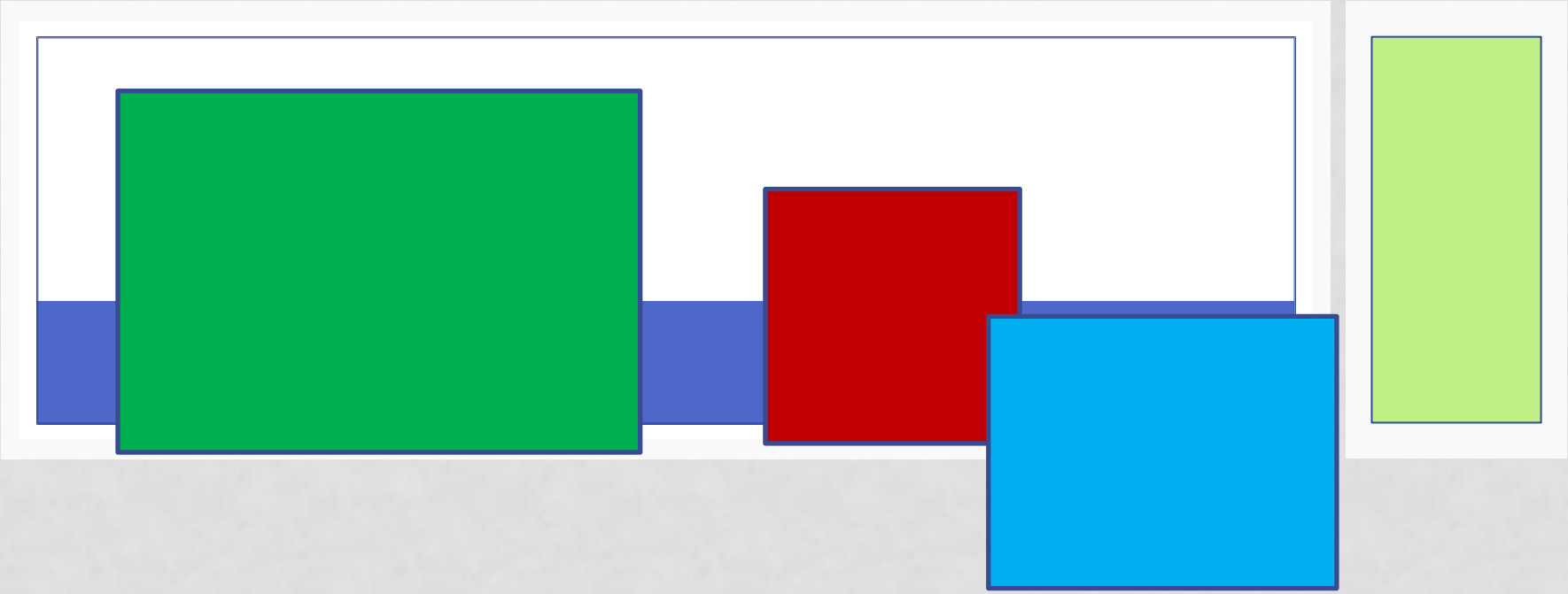

НАЙДИ ЛИШНЮЮ ФИГУРУ

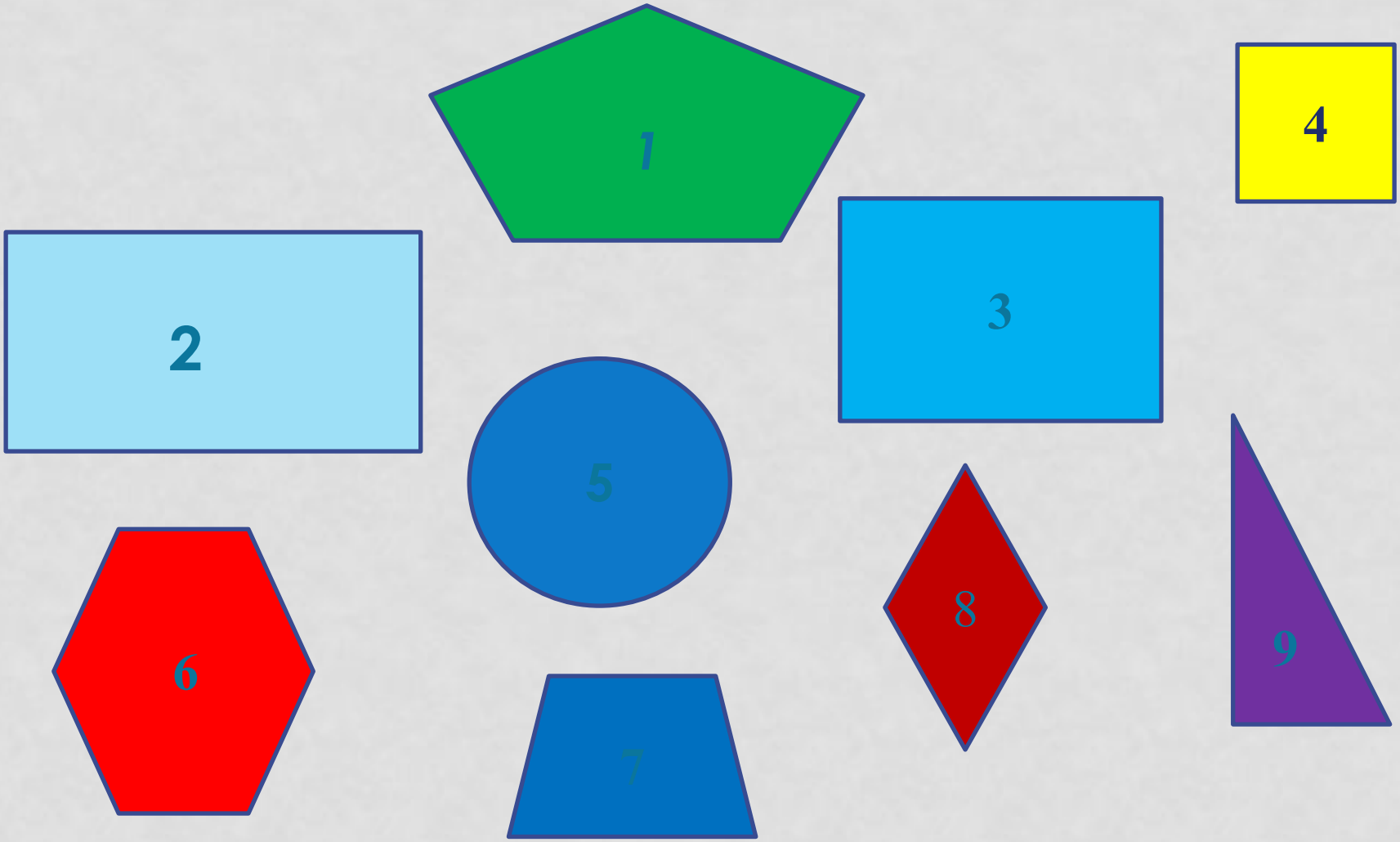

КАК НАЗЫВАЮТСЯ ФИГУРЫ, КОТОРЫЕ ВЫ СЕЙЧАС ВИДИТЕ?

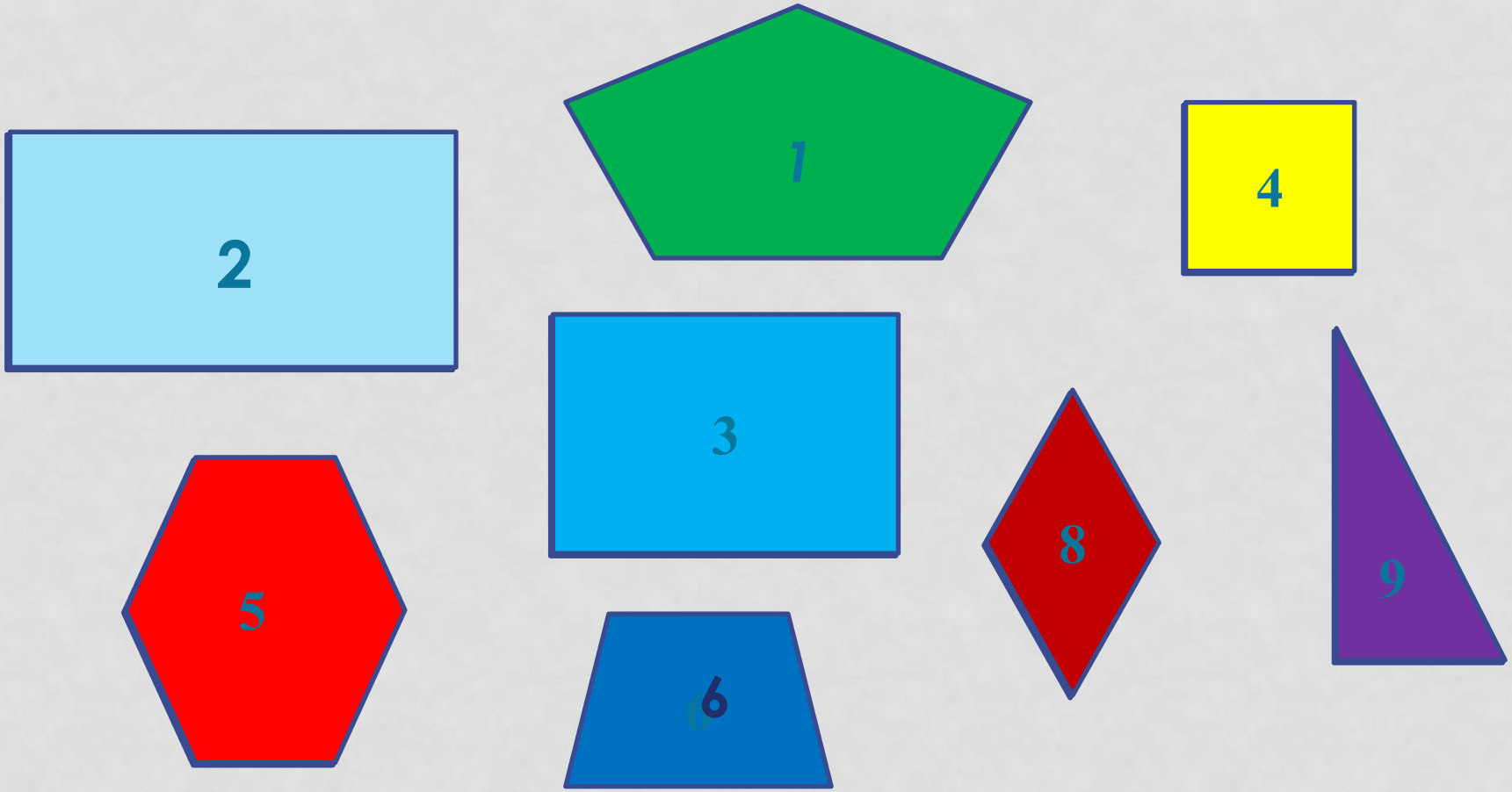

МНОГОУГОЛЬНИКИ

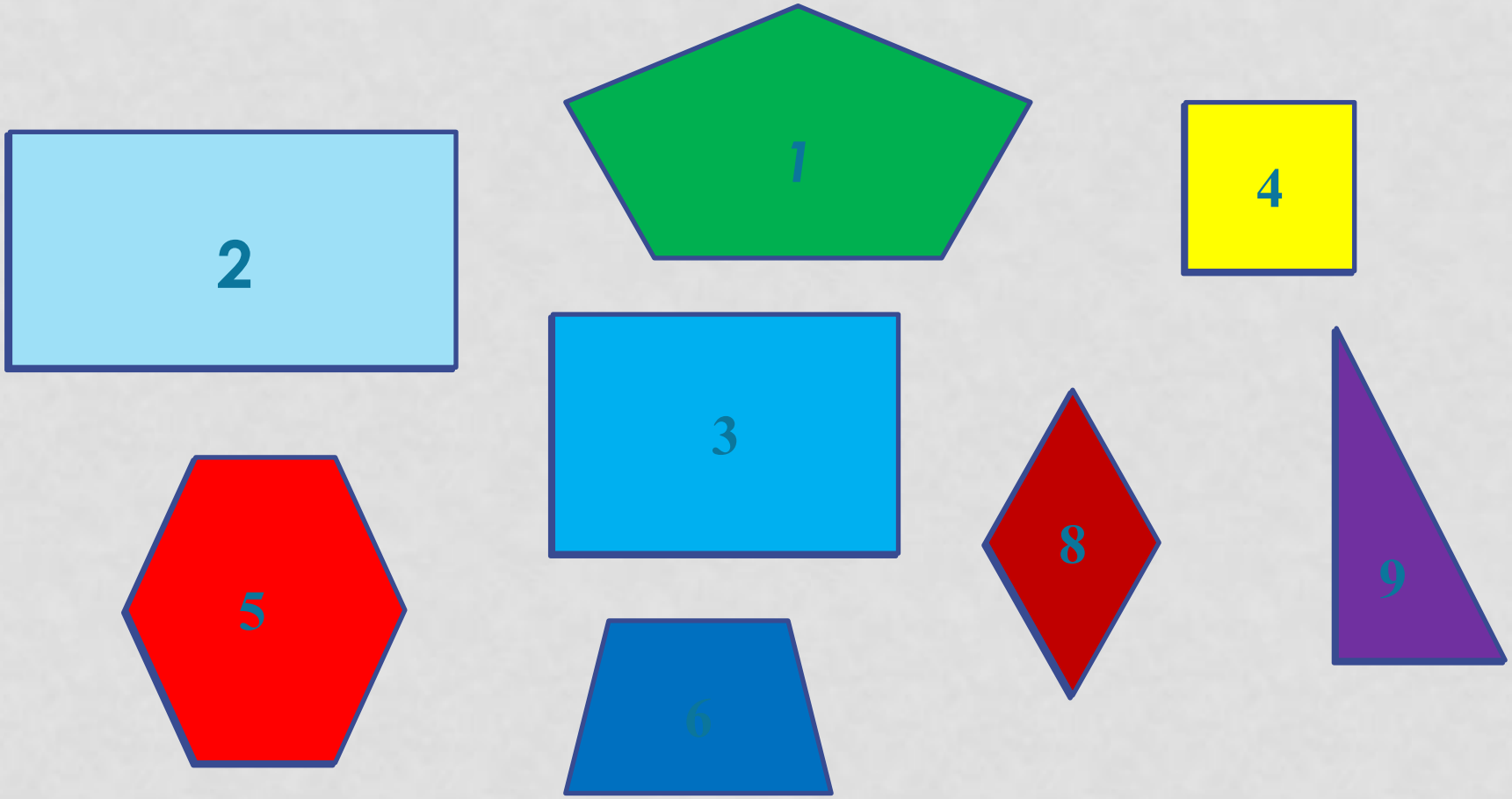

В ЭТОМ СЛОВЕ
ВМЕСТО "МНОГО" ПОСТАВЬТЕ ЦИФРУ,
НАЧНИТЕ ЦИФРЫ «3»

МОЛОДЦЫ!
ВОТ НОВОЕ ЗАДАНИЕ
В КАЖДОЙ ГЕОМЕТРИЧЕСКОЙ ФИГУРЕ НАПИСАНЫ БУКВЫ. ПРОЧИТАЙТЕ СЛОВО.

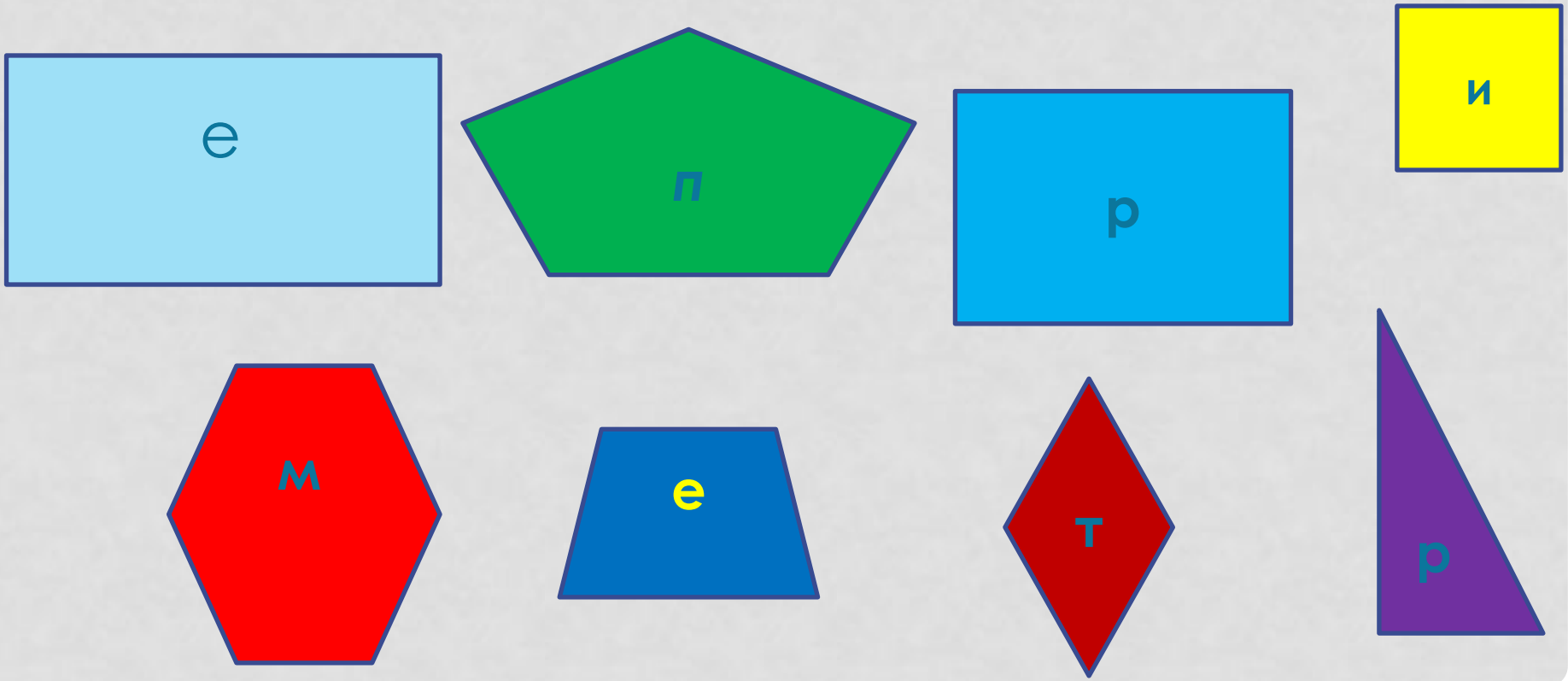

СОСТАВЬТЕ ИЗ БУКВ ЗНАКОМОЕ ВАМ СЛОВО

ФИЗМИНУТКА

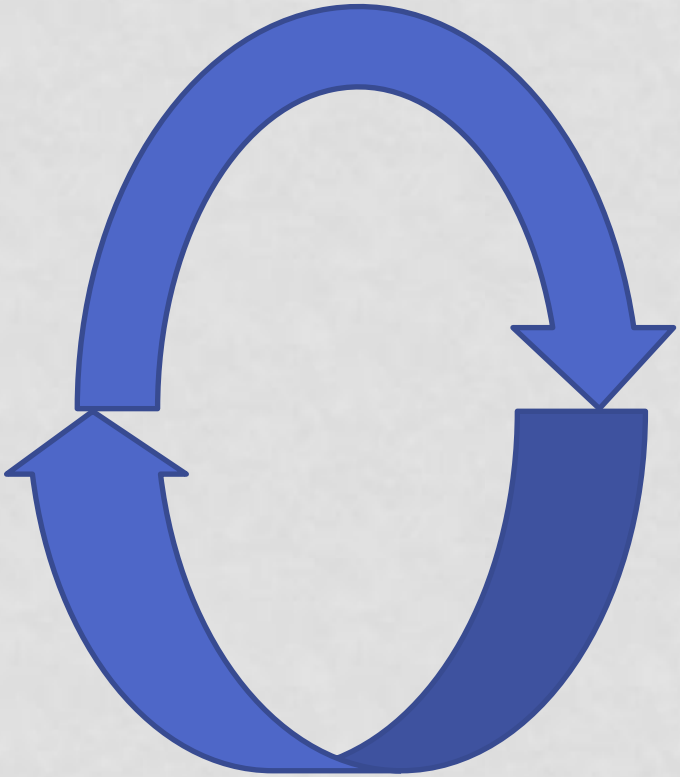

- Зарядка для глаз

ЕДИНЫЕ МЕРЫ

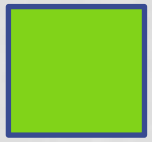

1 КВ.СМ

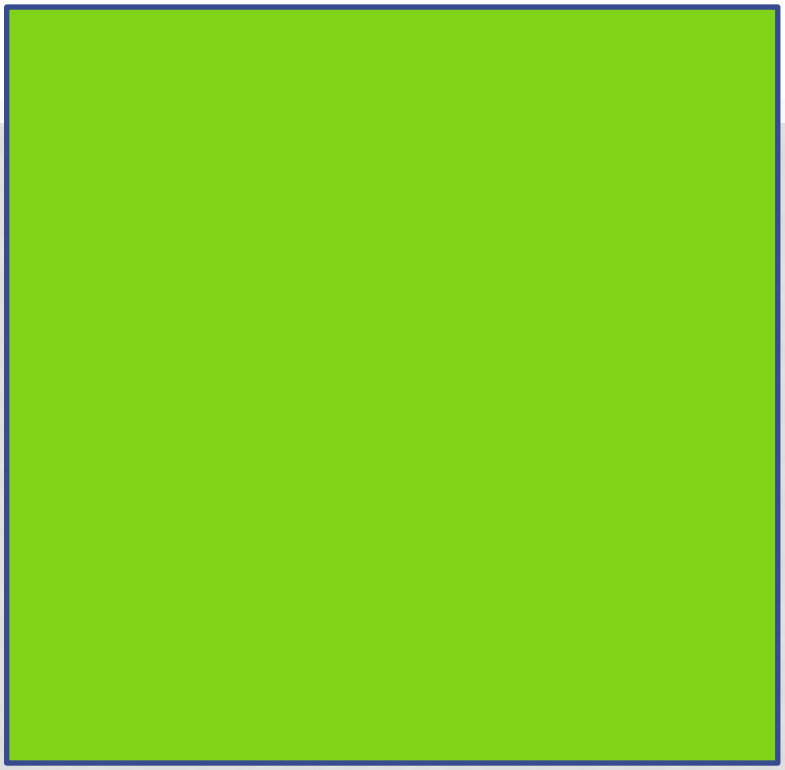

1 КВ.ДМ

ОДИН КВАДРАТНЫЙ САНТИМЕТР -1 КВ.СМ ИЛИ КВ.СМ

ОДИН КВАДРАТНЫЙ САНТИМЕТР -1 КВ.СМ ИЛИ КВ.СМ

SПР. – ЧИТАЕТСЯ ЭС

- Площадь прямоугольника равна длине, умноженной на ширину

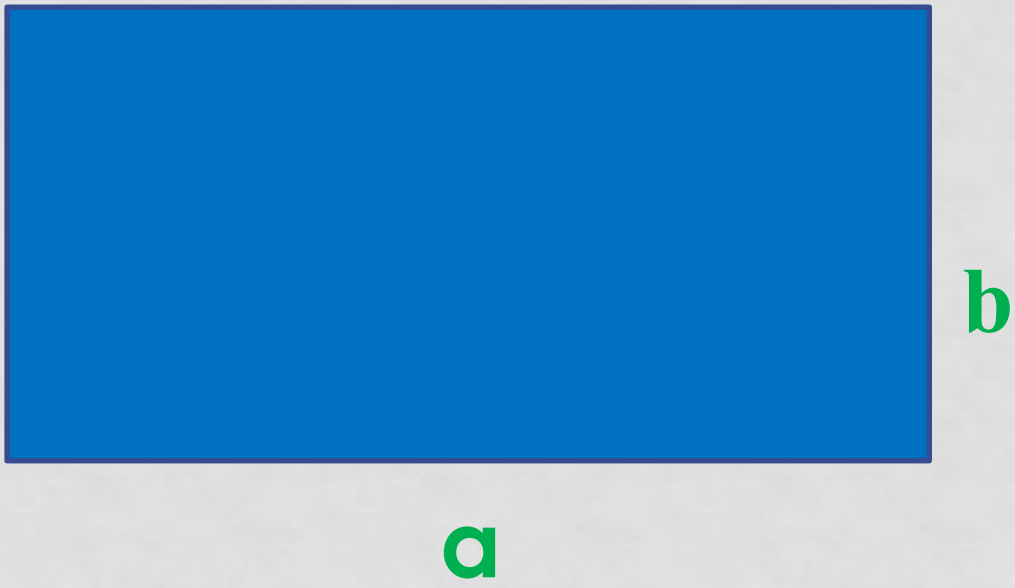

S=axb

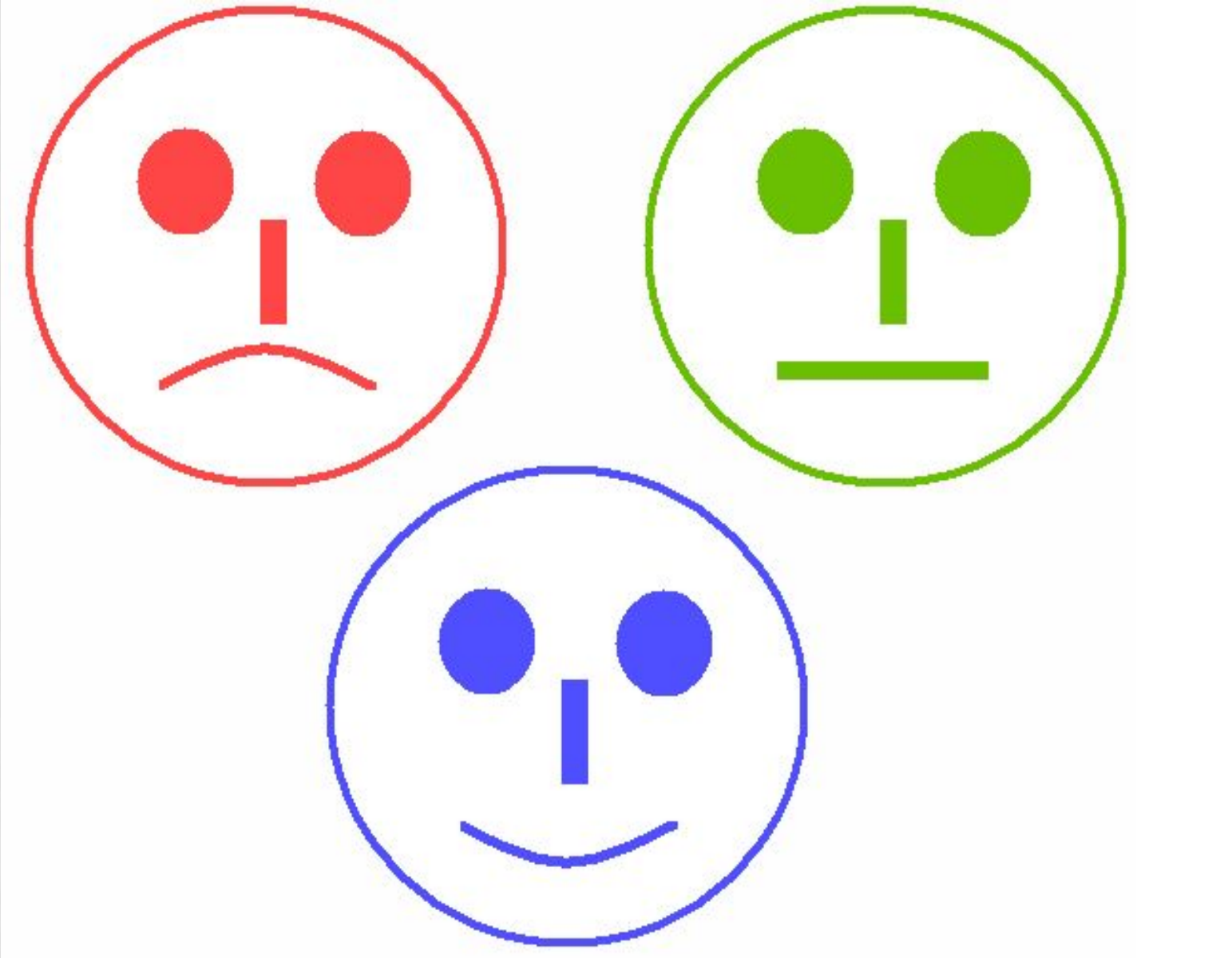

СПАСИБО ЗА УРОК!