УРОК ГЕОМЕТРИИ В 8 КЛАССЕ ПО ТЕМЕ

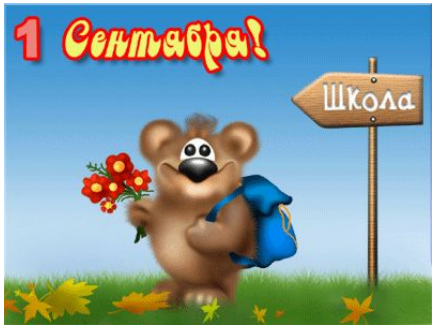

«МНОГОУГОЛЬНИКИ»

Содержание урока

Урок 1

Цели

- Ввести понятия многоугольника и выпуклого многоугольника
- Рассмотреть четырехугольник как частный вид многоугольника
- Научить объяснять, какая фигура называется многоугольником, называть его элементы

Новый материал

1. Сформулируйте определение треугольника.
2.

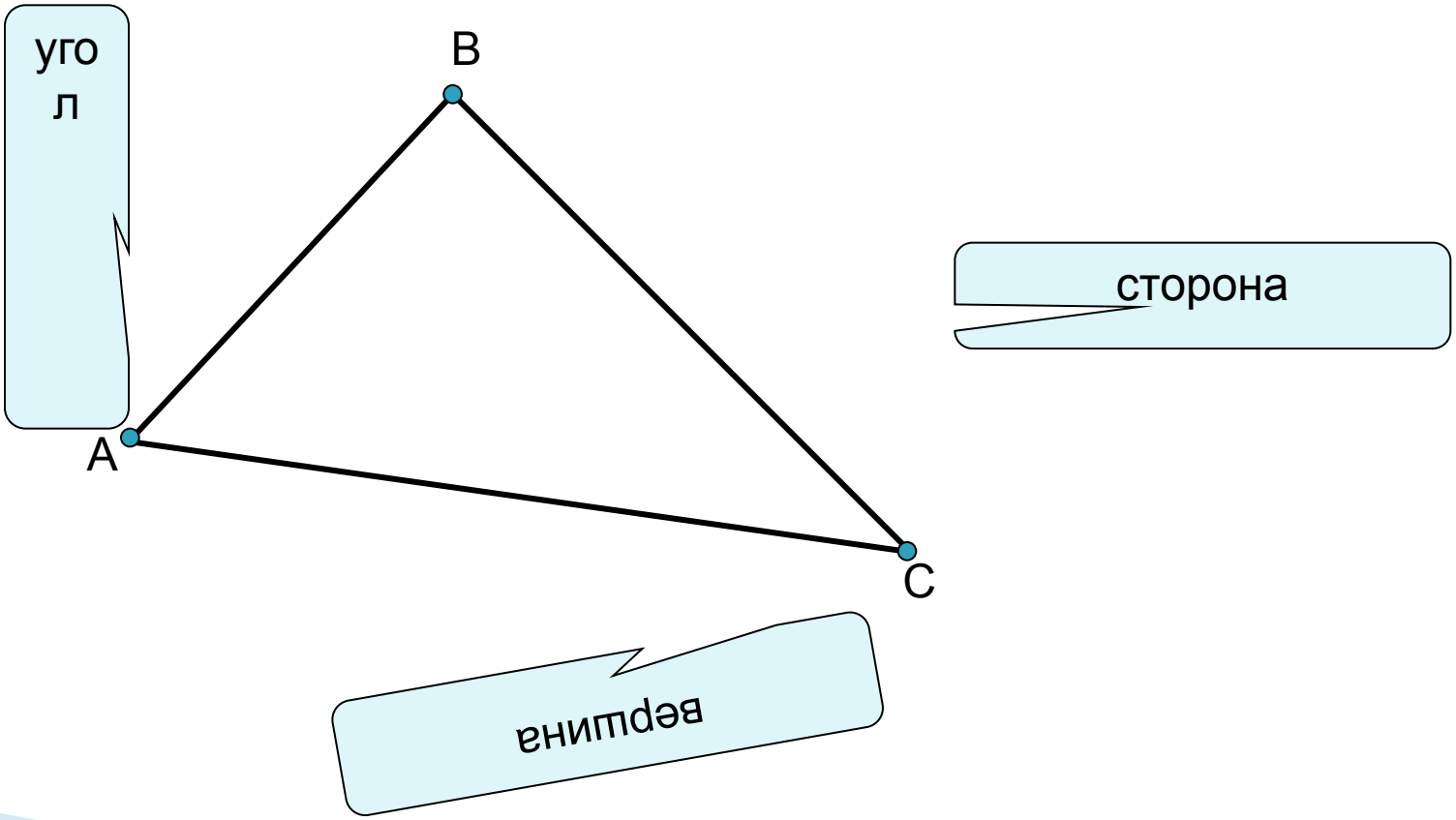

Назовите элементы треугольника.

Новый материал

3.

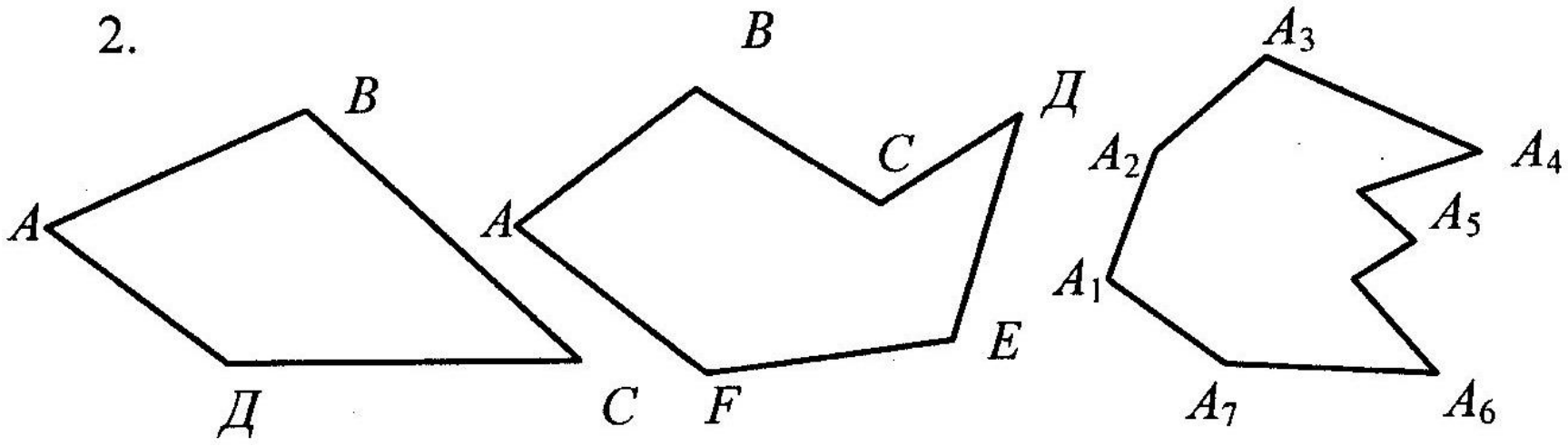

Что общего у этих фигур?

Многоугольник -

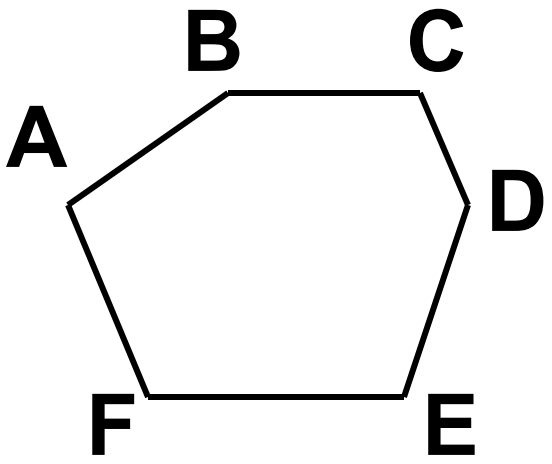

это замкнутая ломаная без самопересечений

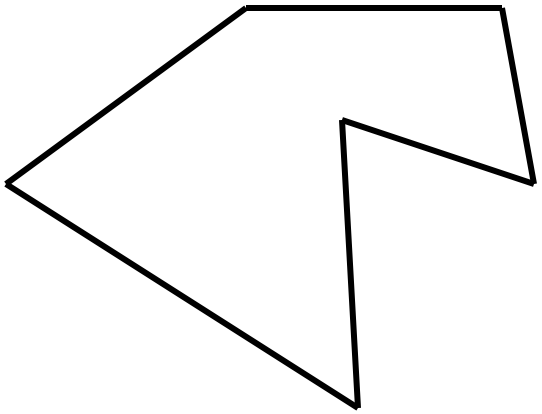

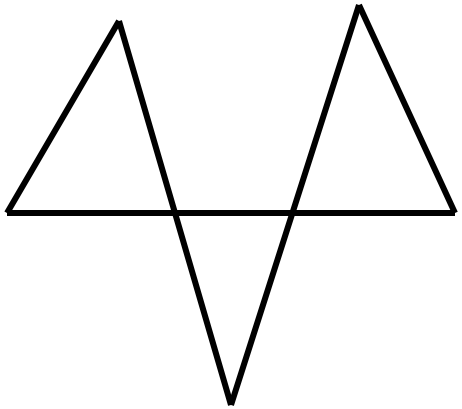

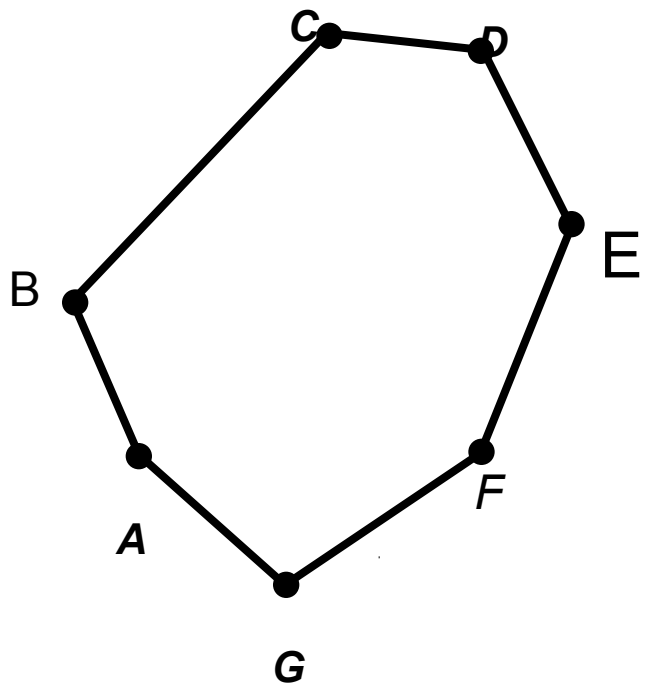

ABCDEFG-многоугольник.

Отрезки
AB, BC, CD, DE, EF, FG, GA
- смежные не лежат на одной прямой.

Отрезки несмежные не имеют общих точек.

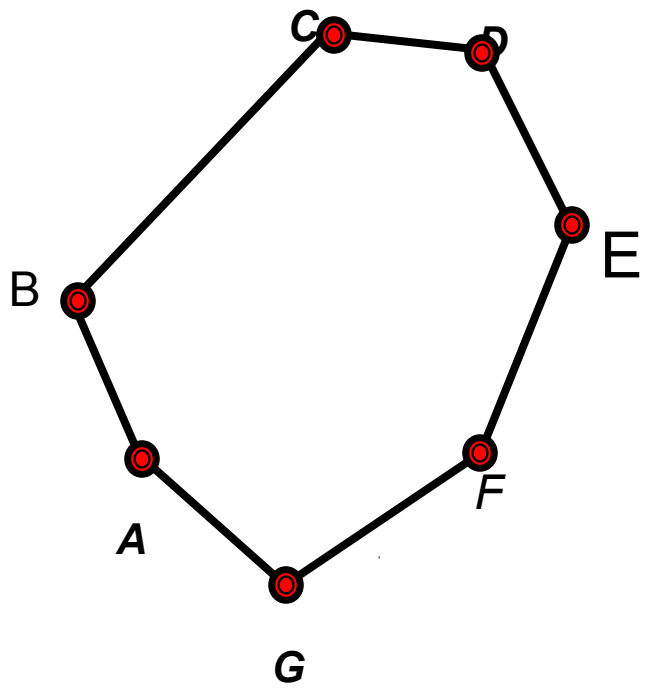

Назовите несколько пар несмежных отрезков.

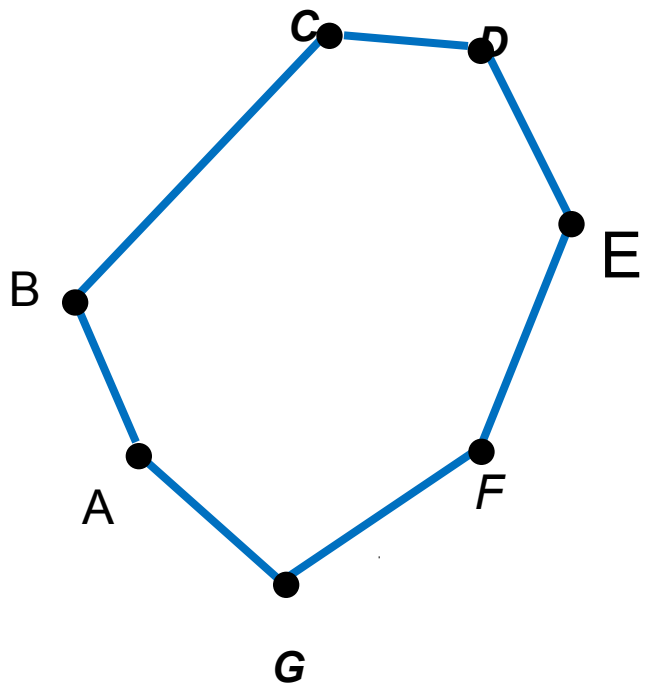

A, B, C, D, E, F, G-

вершины

многоугольника.

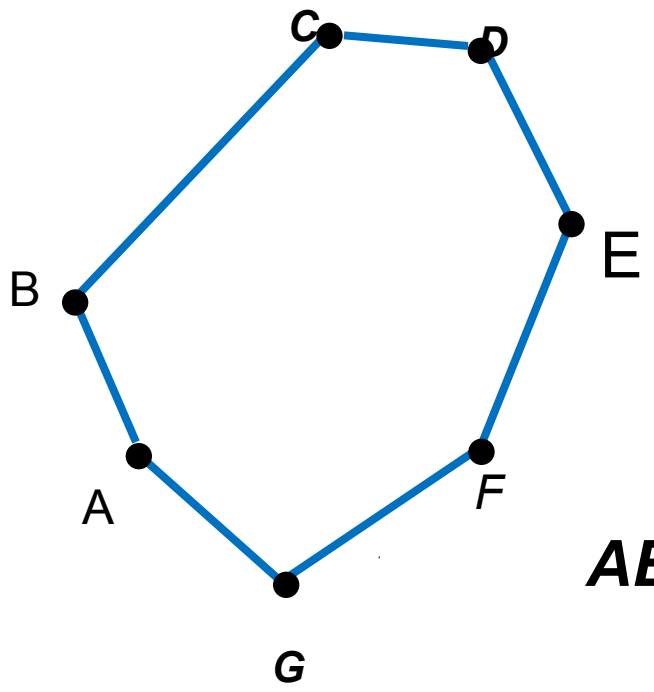

AB, BC, CD, DE, EF, FG, GA
- стороны
многоугольника

Сумма длин сторон
AB, BC, CD, DE, EF, FG, GA
- называется

периметром многоугольника

P=*AB*+ *BC*+ *CD*+ *DE*+ *EF*+ *FG*+*GA*

Как мы назовём многоугольник, имеющий **n** углов?

- **Многоугольник, имеющий n углов называется n-угольником.**
- **Сколько сторон имеет n–угольник?**

Какие вершины называются соседними?

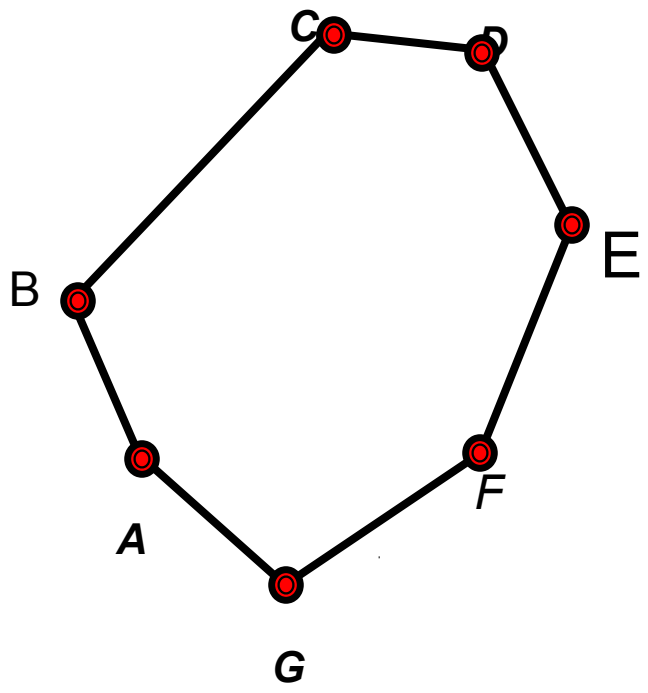

соседние вершины

- две вершины , принадлежащие одной стороне

Что такое диагональ многоугольника?

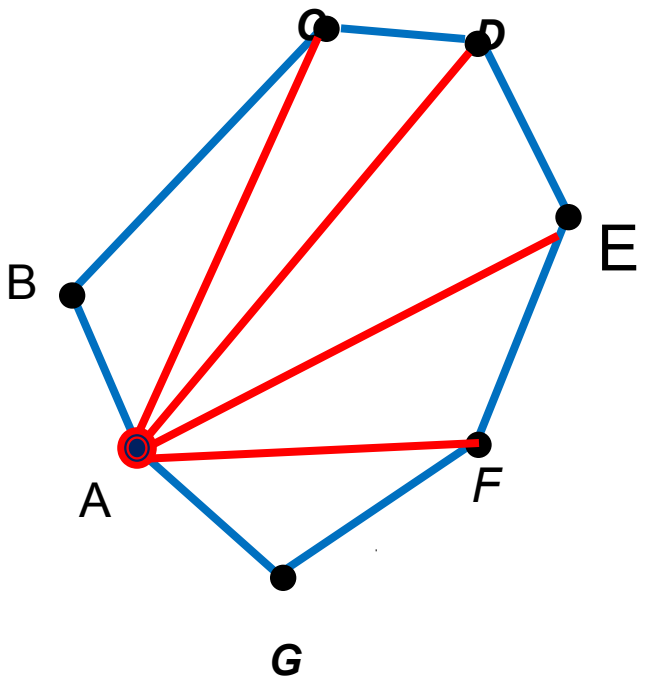

Определение: Отрезок, соединяющий две несоседние вершины называется диагональю.

AC, AD, AE, AF- диагонали многоугольника, проведённые из вершины А.

Выпуклые многоугольники

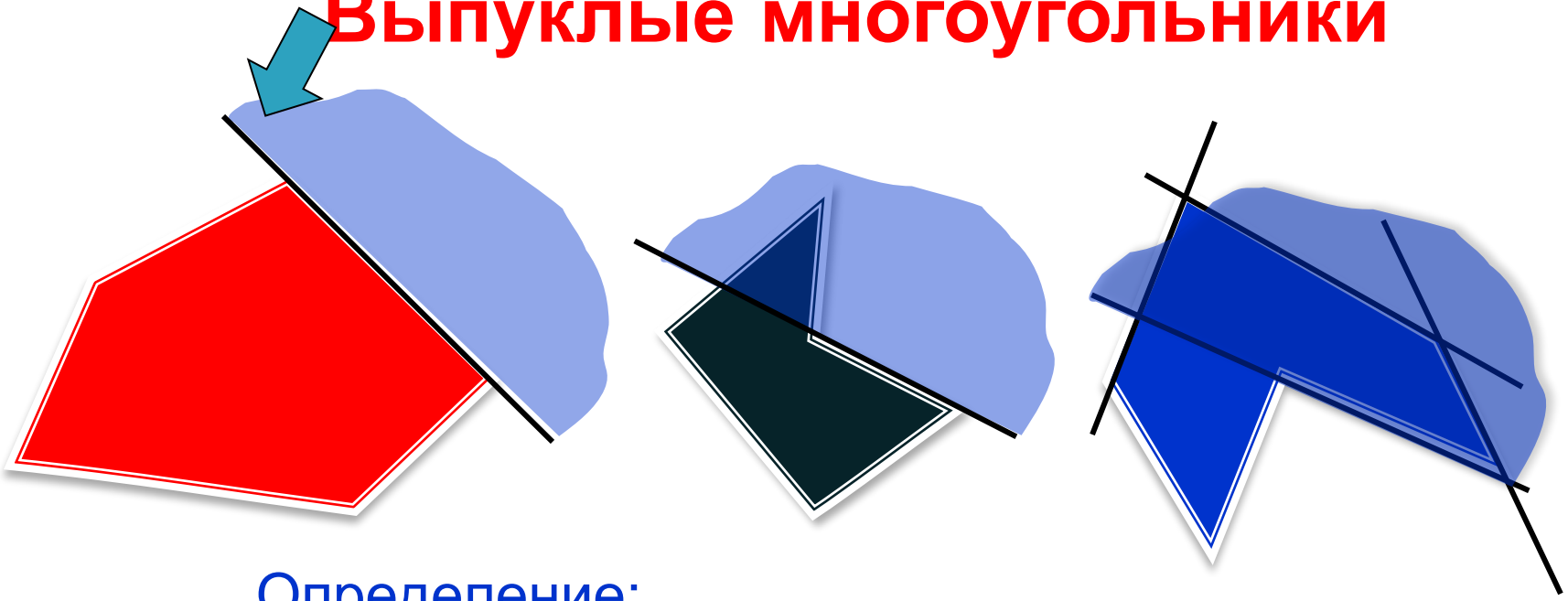

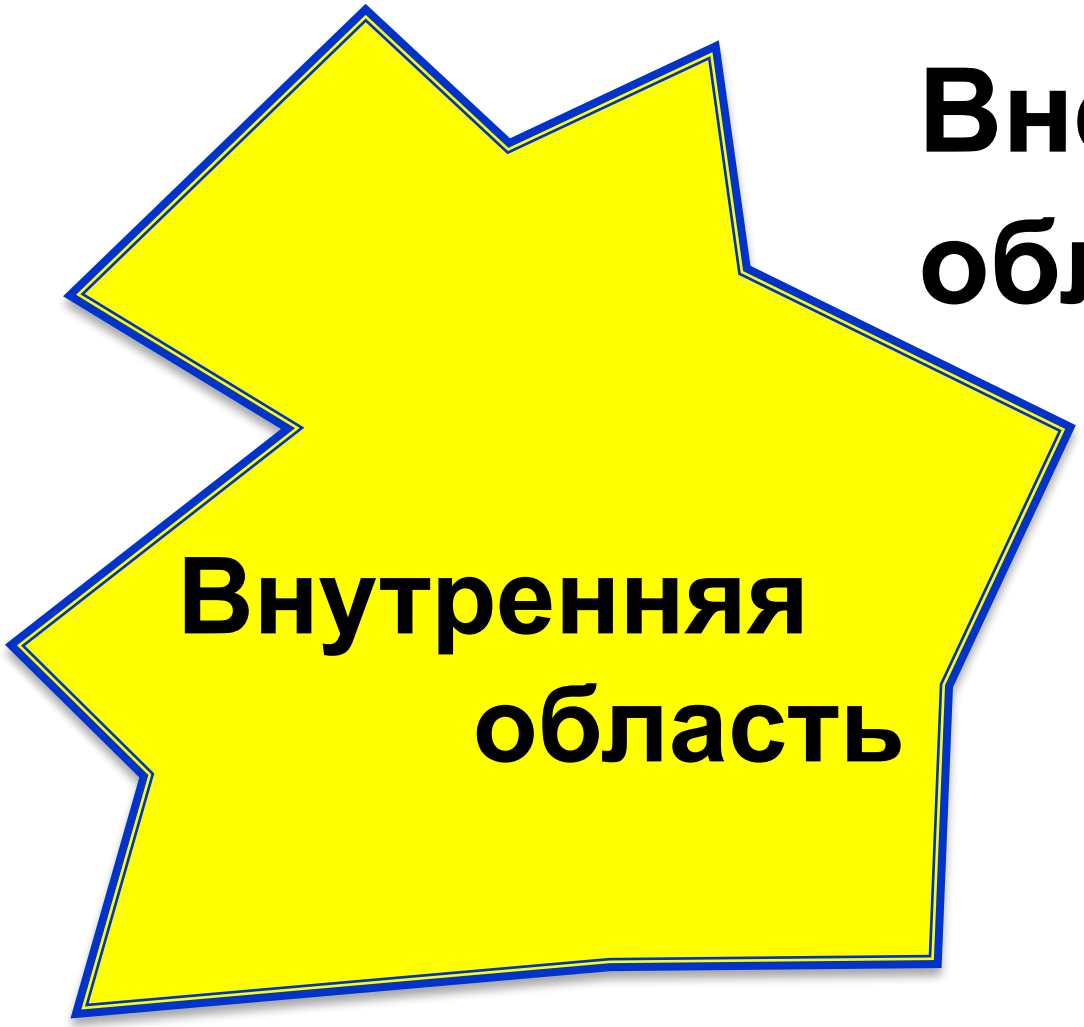

Определение:

Многоугольник называется **выпуклым**, если он лежит в одной полуплоскости относительно **любой** прямой, содержащей его сторону.

Многоугольники делятся на два вида - выпуклые и невыпуклые.

Начертите в тетради свой выпуклый и невыпуклый многоугольники, подпишите их.

Внешняя область

Любой многоугольник разделяет плоскость на две области – внутреннюю и внешнюю.

Заштрихуйте внутреннюю область невыпуклого многоугольника в тетради.

*Задача 2.

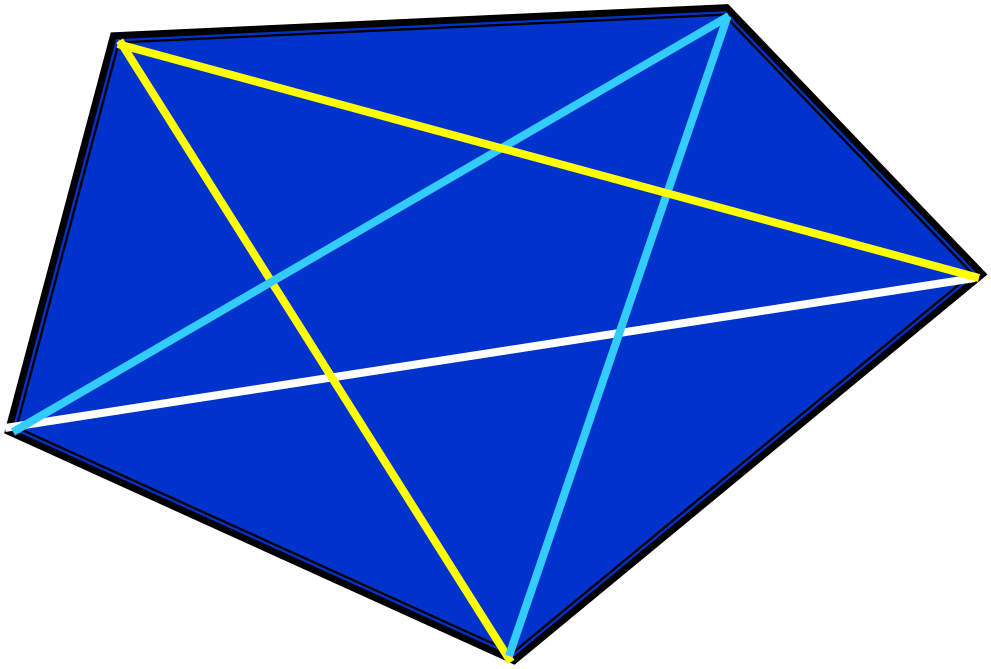

Сколько диагоналей имеет пятиугольник?*

2+2+1=5

Задача. Сколько диагоналей имеет шестиугольник?

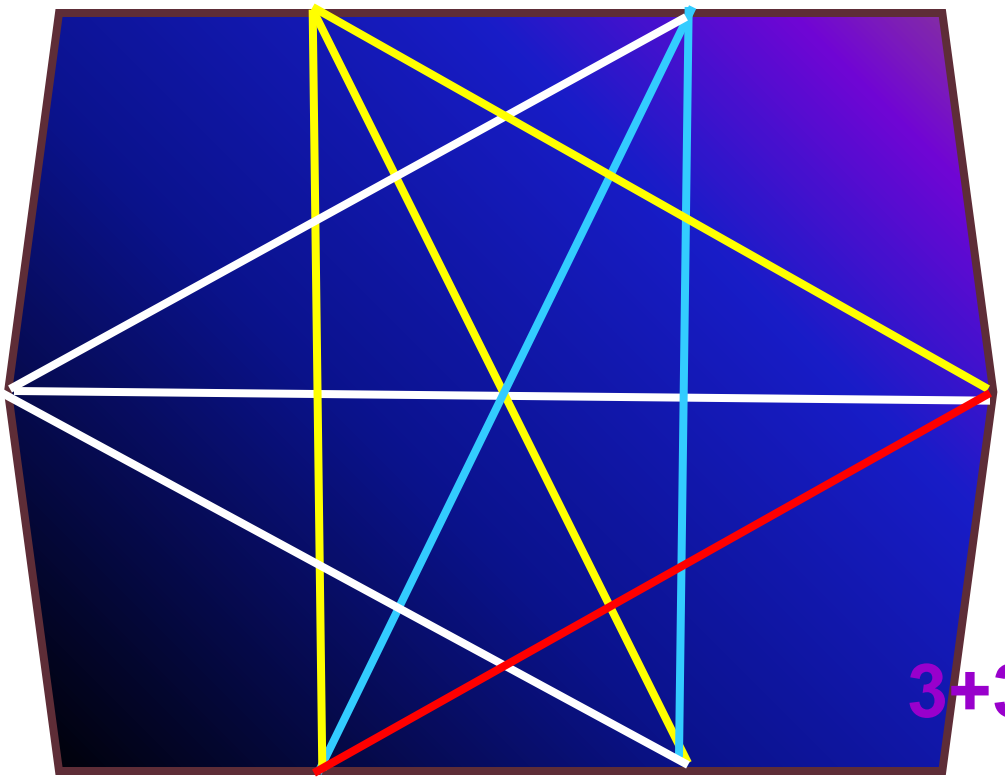

3+3+2+1=9

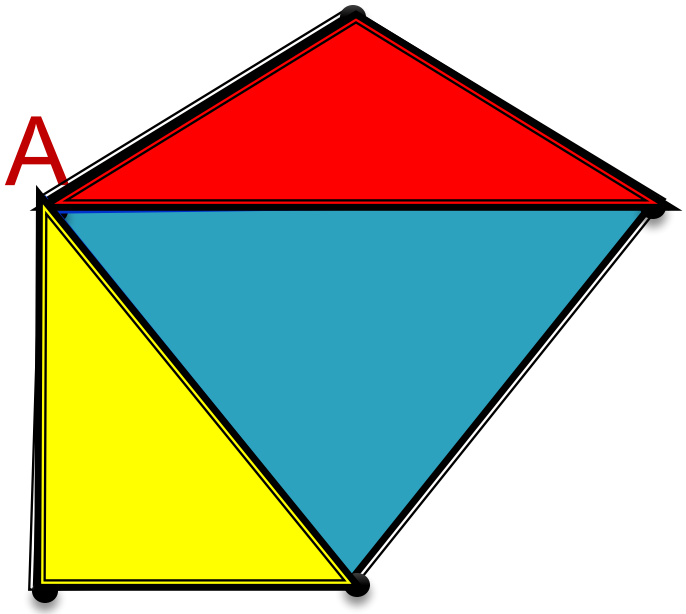

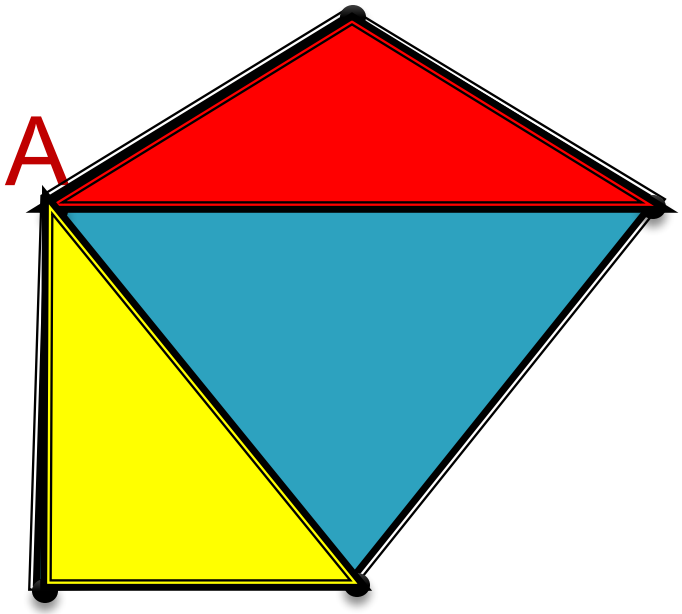

Кто быстрее вычислит сумму всех углов этого многоугольника

Найти сумму углов многоугольника

Разделим этот многоугольник на несколько треугольников, проведя из вершины **A** все диагонали.

Сколько получилось треугольников?

Чему равна сумма углов треугольника?

Найдите сумму всех углов этого пятиугольника.

$S=180°\cdot 3=540°$

- Зависит ли сумма углов пятиугольника от:
  - Размера?
  - Формы?
  - Цвета?
- От чего зависит эта сумма?

Чему равна сумма углов выпуклого n-угольника?

- Сумма углов n-угольника равна $S=180^\circ \cdot (n-2)$

Закрепление материала.

Решение задач. (10 минут)

365(а,б,в)

У доски решают сразу 3 ученика.

Остальные учащиеся решают по вариантам,

советуются, помогают друг другу.

Домашнее задание

- п.39, 40, 41,
  вопросы 1 – 5 стр. 114

- 363, 365(г), 366.

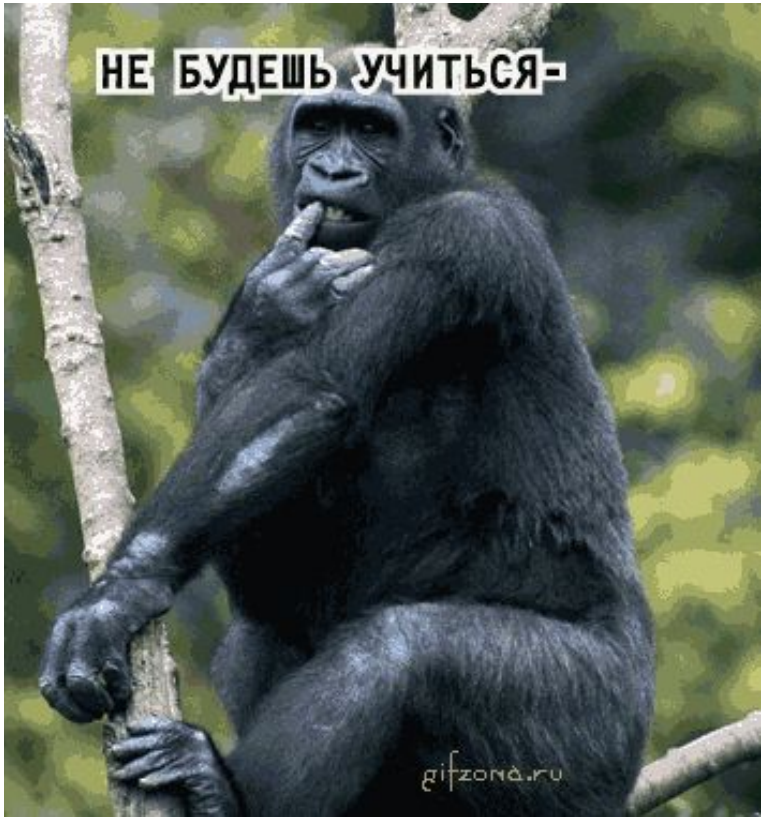

  Вырезать из цветной бумаги четырёхугольник:
  синий - выпуклый, и
  красный - невыпуклый.

Самостоятельная работа

7минут

Вариант 1	**Вариант 2**
1. Найти количество диагоналей прямоугольника	1. Найти количество диагоналей квадрата
2. Вычисли сумму всех углов прямоугольника	2. Вычисли сумму всех углов квадрата
3. Найти сумму углов выпуклого 12-угольника	3. Найти сумму углов выпуклого 8-угольника
4. Укажи номера невыпуклых многоугольников 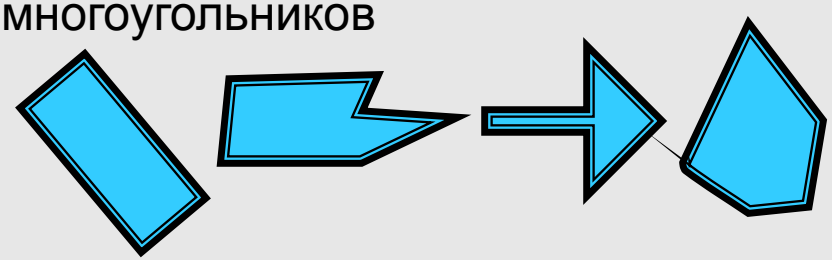 **1 2 3 4**	4. Укажи номера выпуклых многоугольников 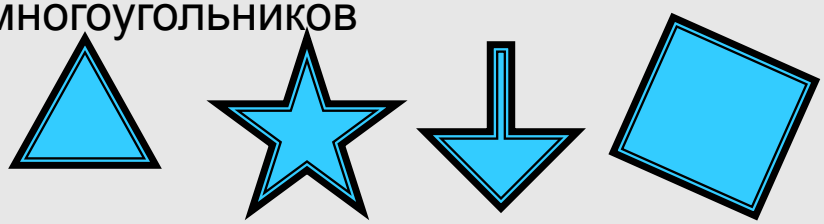 **1 2 3 4**
5. Найти периметр прямоугольника со сторонами 4 см и 7 см	5. Найти периметр квадрата со стороной 12 см

Самостоятельная работа (ответы)

Вариант 1	Вариант 2
1. Найти количество диагоналей прямоугольника **2**	1. Найти количество диагоналей квадрата **2**
2. Вычисли сумму всех углов прямоугольника **360°**	2. Вычисли сумму всех углов квадрата **360°**
3. Найти сумму углов выпуклого 12-угольника **1800°**	3. Найти сумму углов выпуклого 8-угольника **1080°**
4. Укажи номера невыпуклых многоугольников 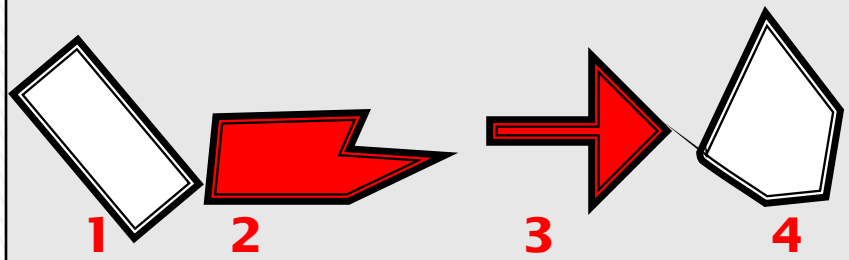	4. Укажи номера выпуклых многоугольников 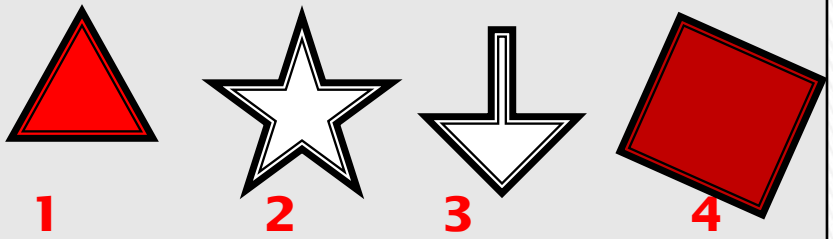
5. Найти периметр прямоугольника со сторонами 4 см и 7 см **22см**	5. Найти периметр квадрата со стороной 12 см **48 см**

- Использованная литература:

Л.С. Атанасян, Геометрия 7-9 (учебник для общеобразовательных учреждений). – М.: Просвещение, 2013

- Картинки: http://www.gifzona.ru/pozd_1s.htm
- http://images-photo.ru/photo/7-2-0-0-2
- http://www.webman.ru/animation/main.htm
- **Помощь в создании презентации оказали учащиеся 8 класса и их родители.**

Содержание

1. Многоугольник
2. Выпуклый многоугольник
3. Решение задач
4. Работа лабораторий
5. Самостоятельная работа