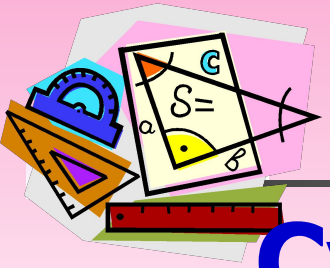

Сумма углов треугольника

7 класс

геометрия

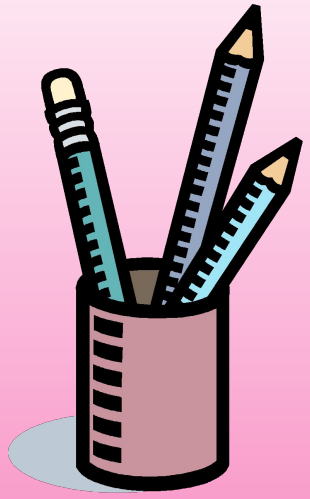

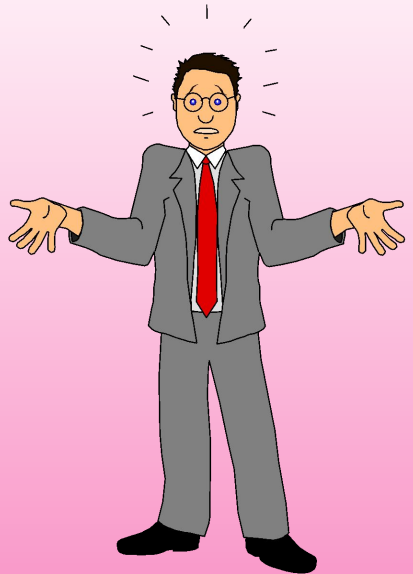

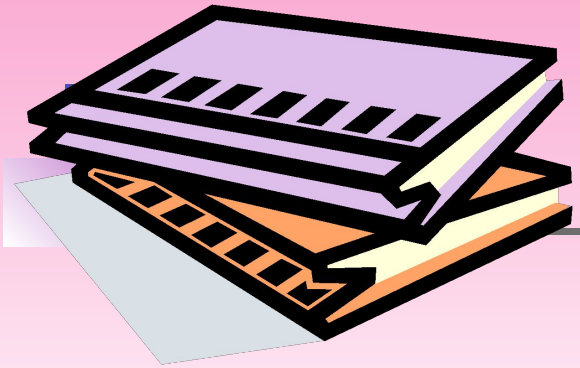

- **Да, путь познания не гладок,**
  Но знаем мы со школьных лет,
  Загадок больше, чем отгадок,
  И поискам предела нет.

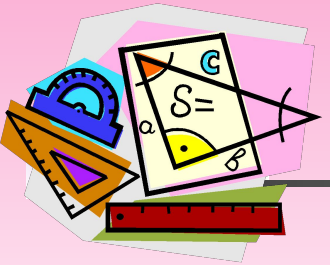

Цели урока:

- Изучить утверждение о сумме углов треугольника и формировать навык его использования при нахождении неизвестных углов треугольника.

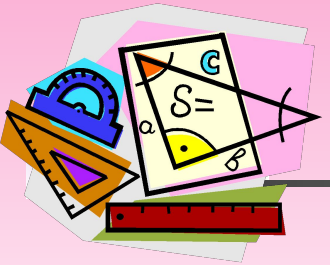

Треугольник

три угла

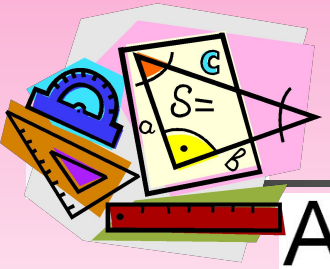

Какие бывают углы?

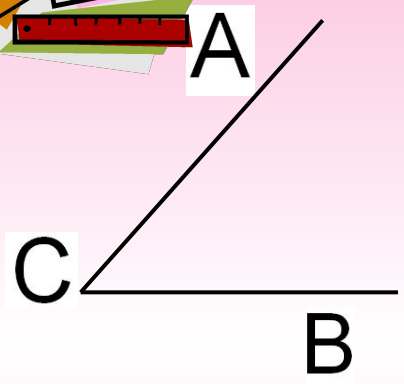

∠ ACB – острый (<90°)
(∠C, ∠BCA)

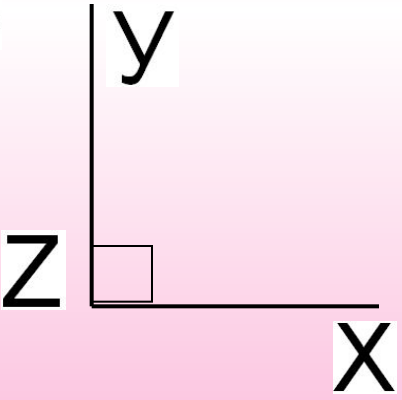

∠XYZ – прямой (=90°)

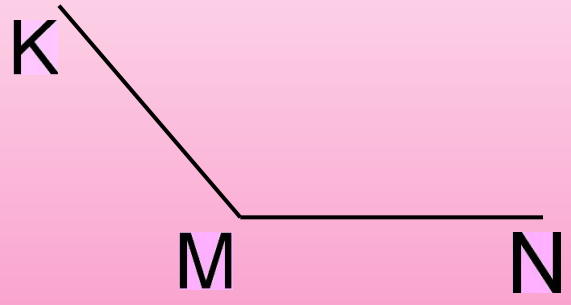

∠KNM – тупой (>90° и <180°)

Что можно сказать об этих углах?

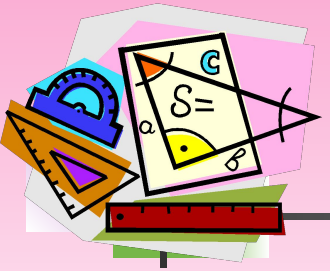

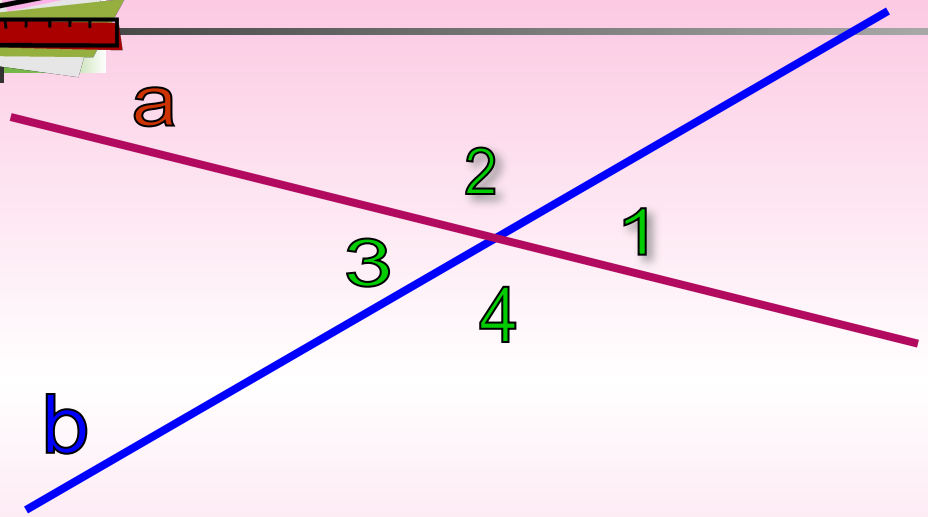

Смежные:

$\angle 1$ и $\angle 2$; $\angle 2$ и $\angle 3$;

$\angle 3$ и $\angle 4$; $\angle 1$ и $\angle 4$.

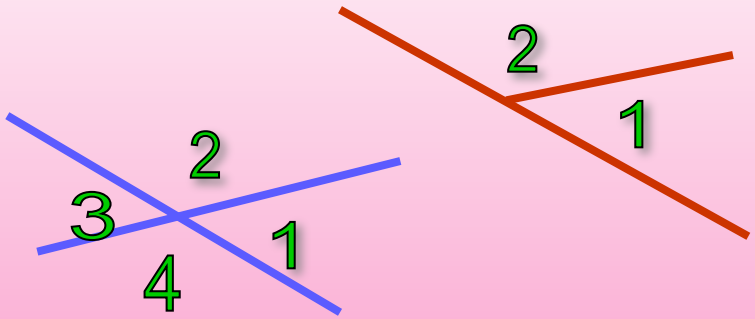

Вертикальные:

$\angle 1$ и $\angle 3$; $\angle 2$ и $\angle 4$.

Единицы измерения углов

gradus (лат.) – шаг

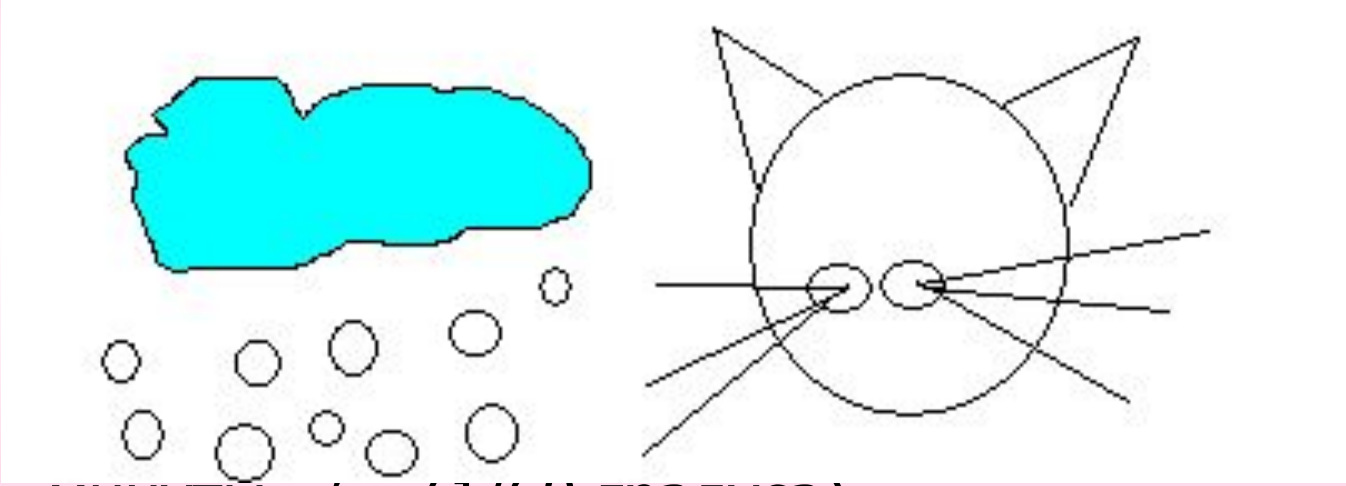

Вавилонские жрецы:

«Солнце делает 180 шагов». Тогда путь за сутки

минуты - ′ (1/60 градуса)

секунды - ″ (1/60 минуты или 1/3600 градуса)

Пелетье (1558 г.): - °, ′, ″.

Транспортир –

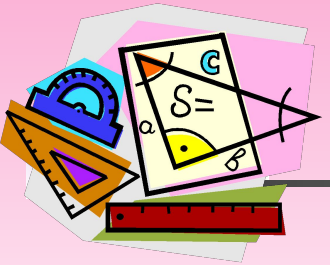

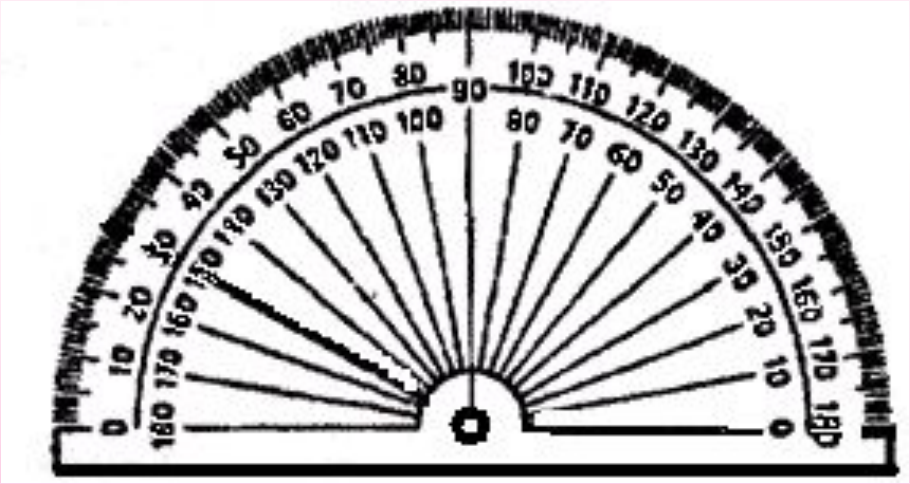

инструмент для постороения
и измерения углов

transporto (лат.)
«переношу»

Алгоритм измерения углов с помощью транспортира

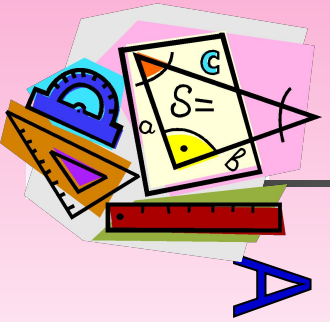

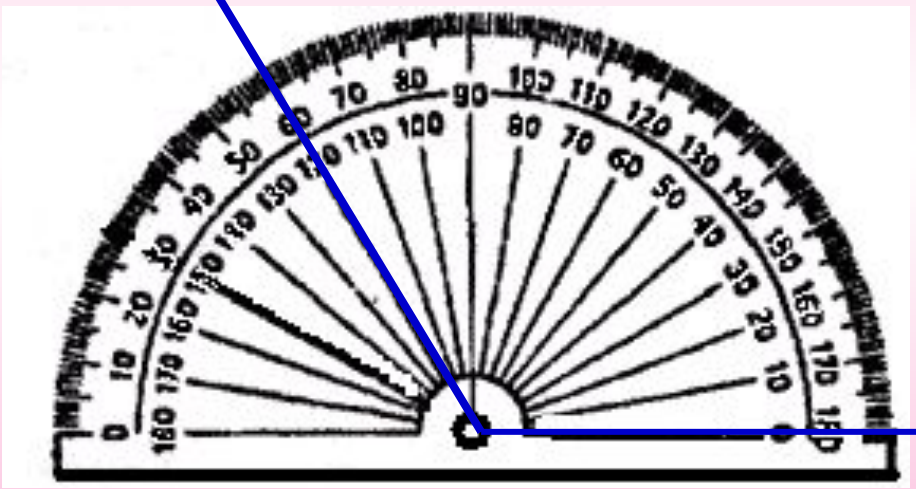

- – Совместите центр транспортира с вершиной угла и стороной угла так, чтобы луч прошел через метку на транспортире 0° (180°).
- – Определите, через какую отметку на транспортире проходит второй луч. (Правильно выберите числовой ряд!)
- – Измерьте угол. Если транспортир наложен на угол, то нужно воспользоваться рядом чисел, начинающихся с 0°.

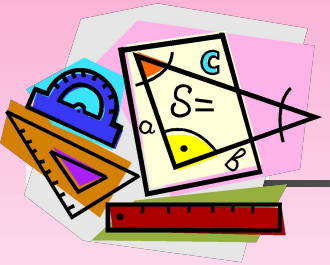

∠ACB=120 °

Какой угол образуют стрелки часов?

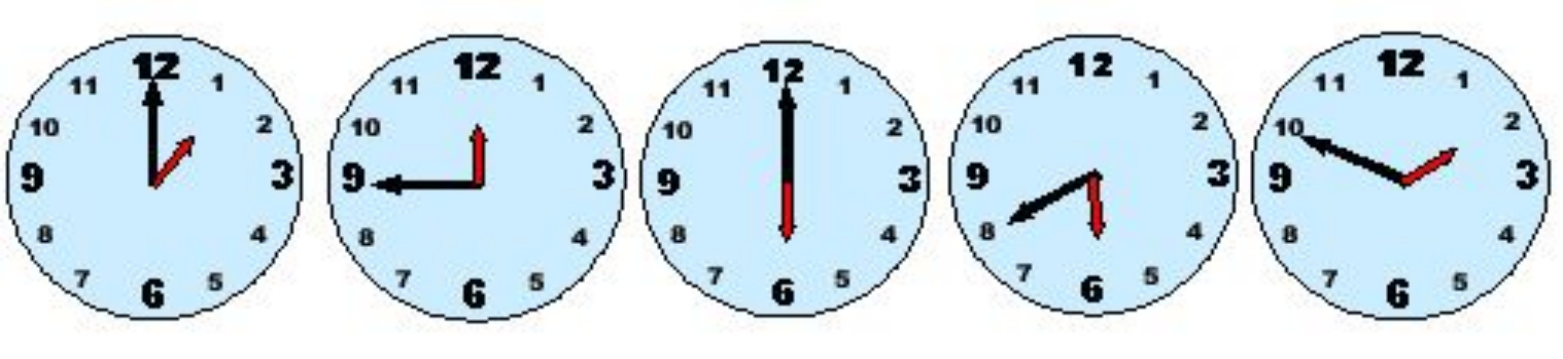

30° 90° 180° 60° 120°

Виды треугольников по величине углов

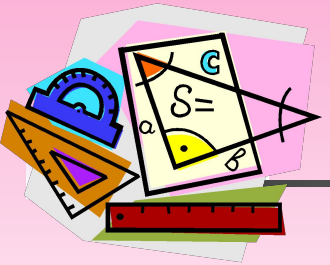

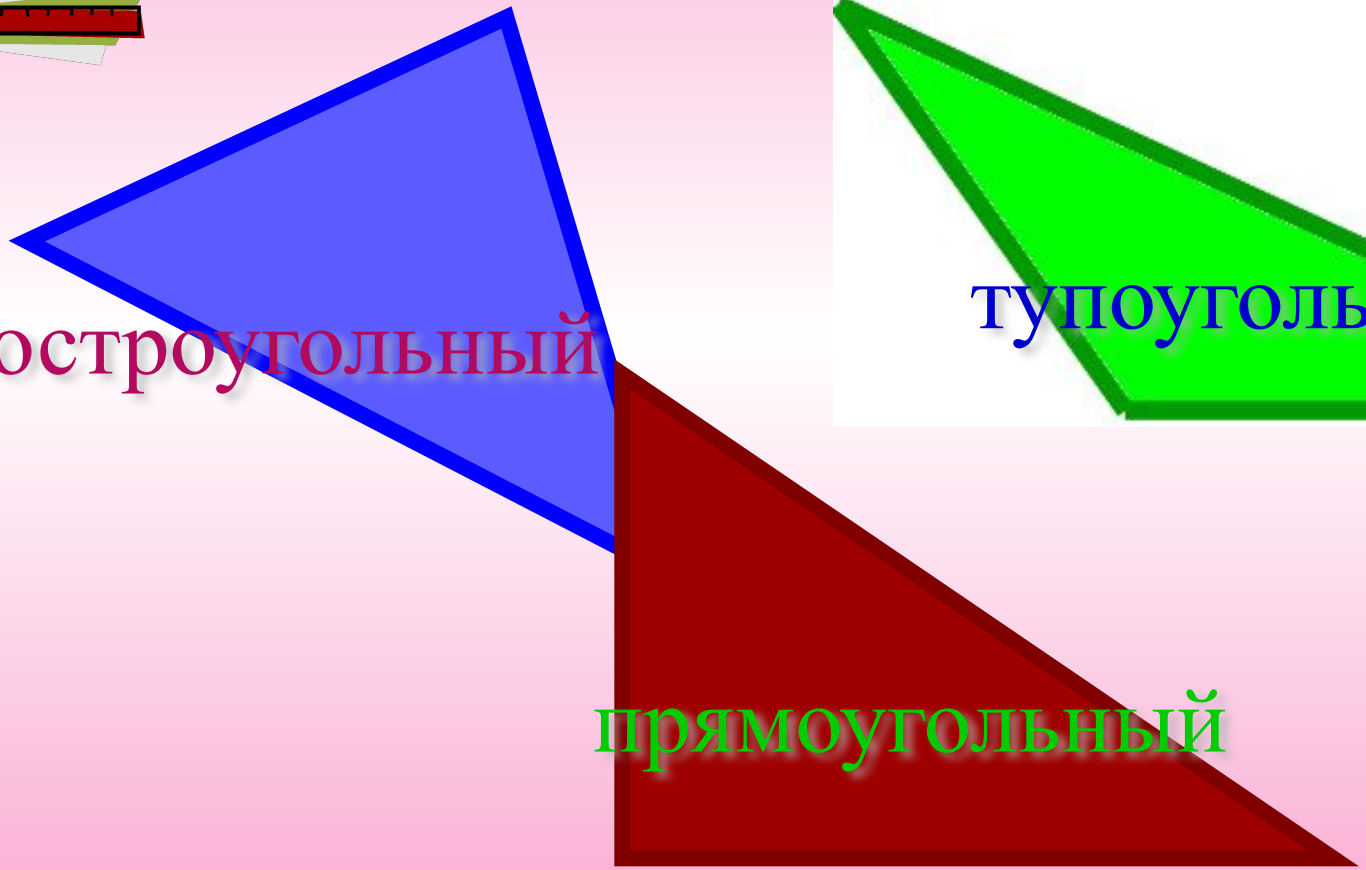

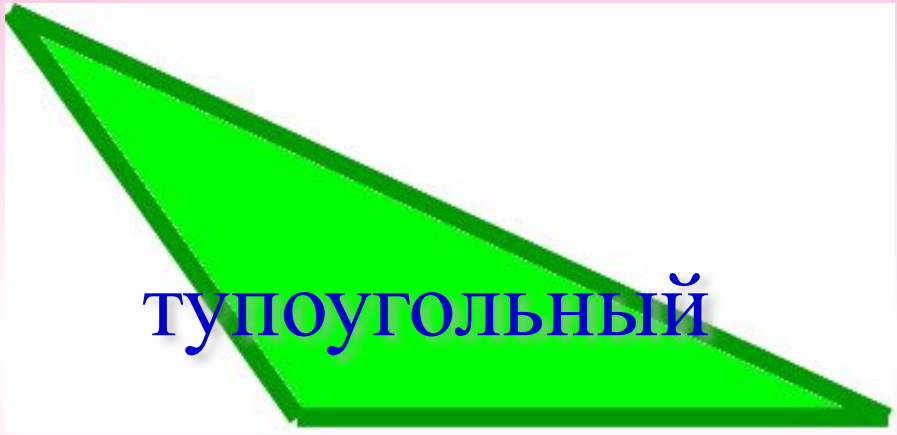

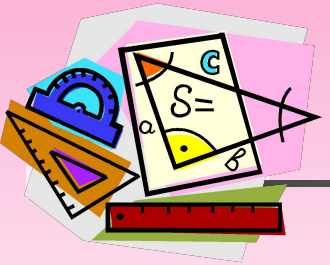

Чему равна сумма углов треугольника?

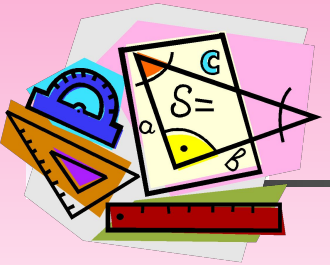

С помощью транспортира измерьте величину каждого угла и вычислите сумму всех углов треугольника

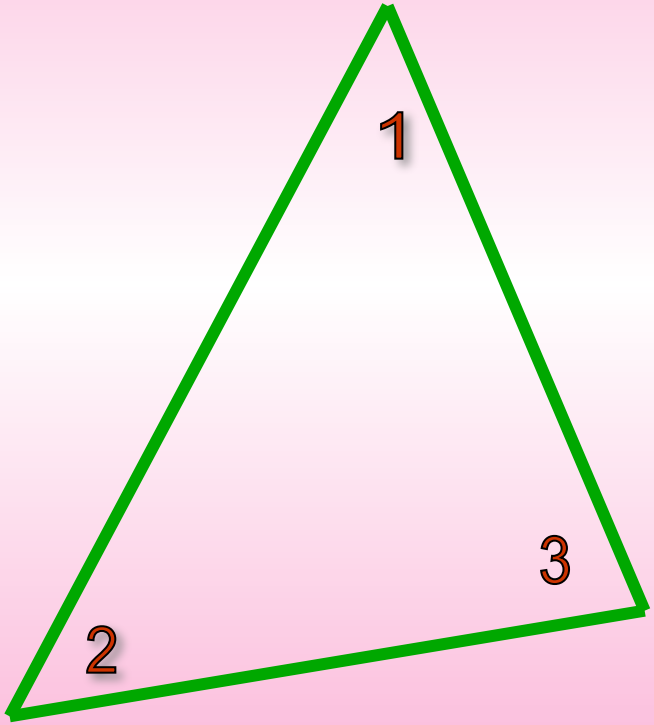

$\angle 1=$

$\angle 2=$

$\angle 3=$

$\angle 1+\angle 2+\angle 3=\ldots=180°$

Доказательство:

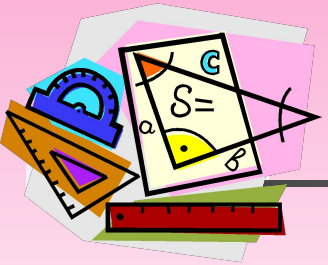

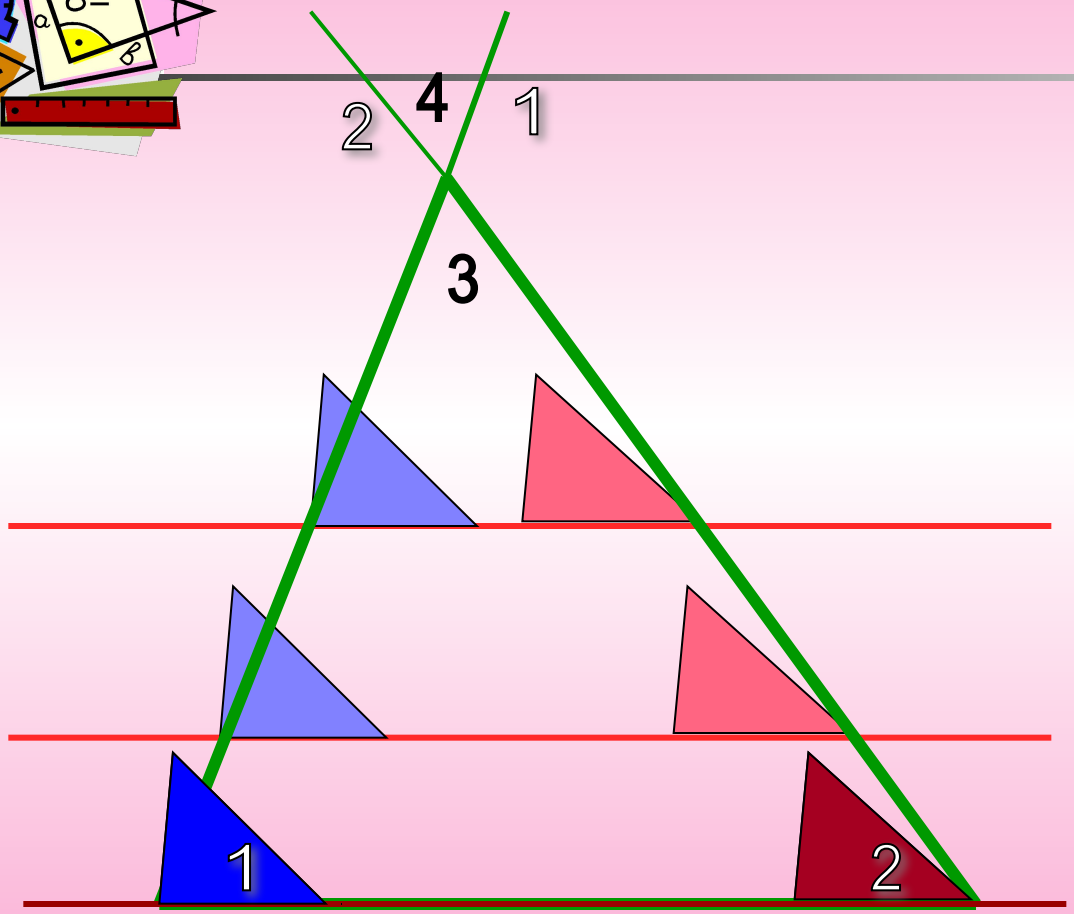

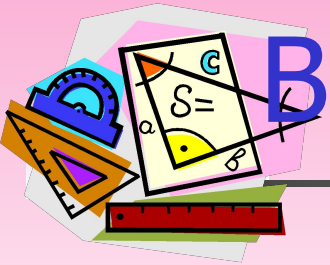

$\angle 1 + \angle 2 + \angle 4 = 180°$

$\angle 3 = \angle 4$

$\angle 1 + \angle 2 + \angle 3 = 180°$

Вывод:

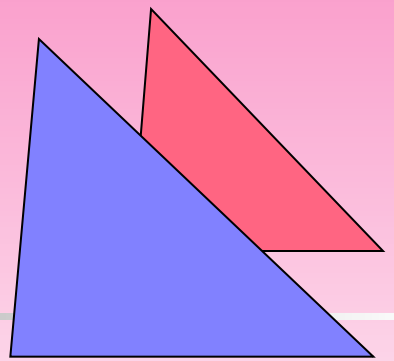

- **Сумма углов треугольника равна 180°**

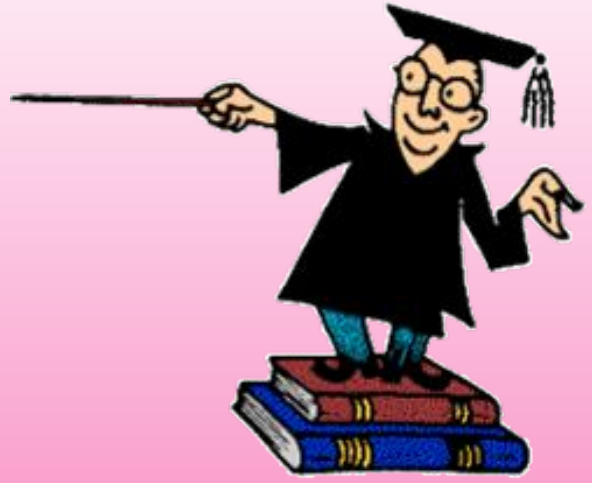

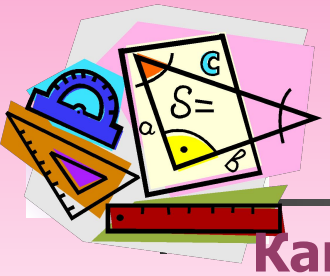

Ответьте на вопросы

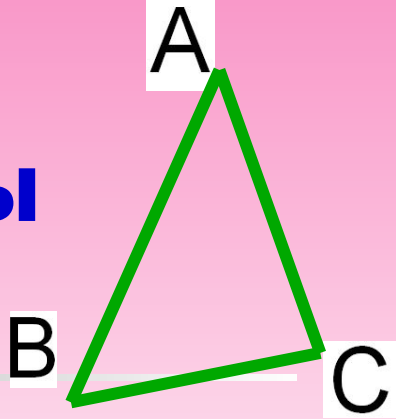

Как найти угол А, если известны углы В и С?

Как найти один из углов треугольника, если известны два других?

Можно ли найти неизвестный угол треугольника, если дан только один угол?

Могут ли в треугольнике быть два прямых угла?

А два тупых угла?

Может ли угол при вершине равнобедренного треугольника быть тупым?

А углы при при основании?

Как найти угол при основании равнобедренного треугольника, если известен угол при вершине?

А как найти угол при вершине равнобедренного треугольника, если известен угол при основании?

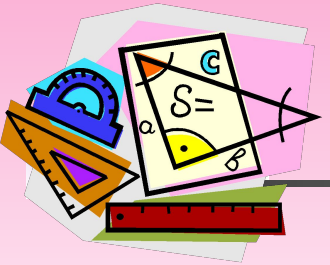
S=

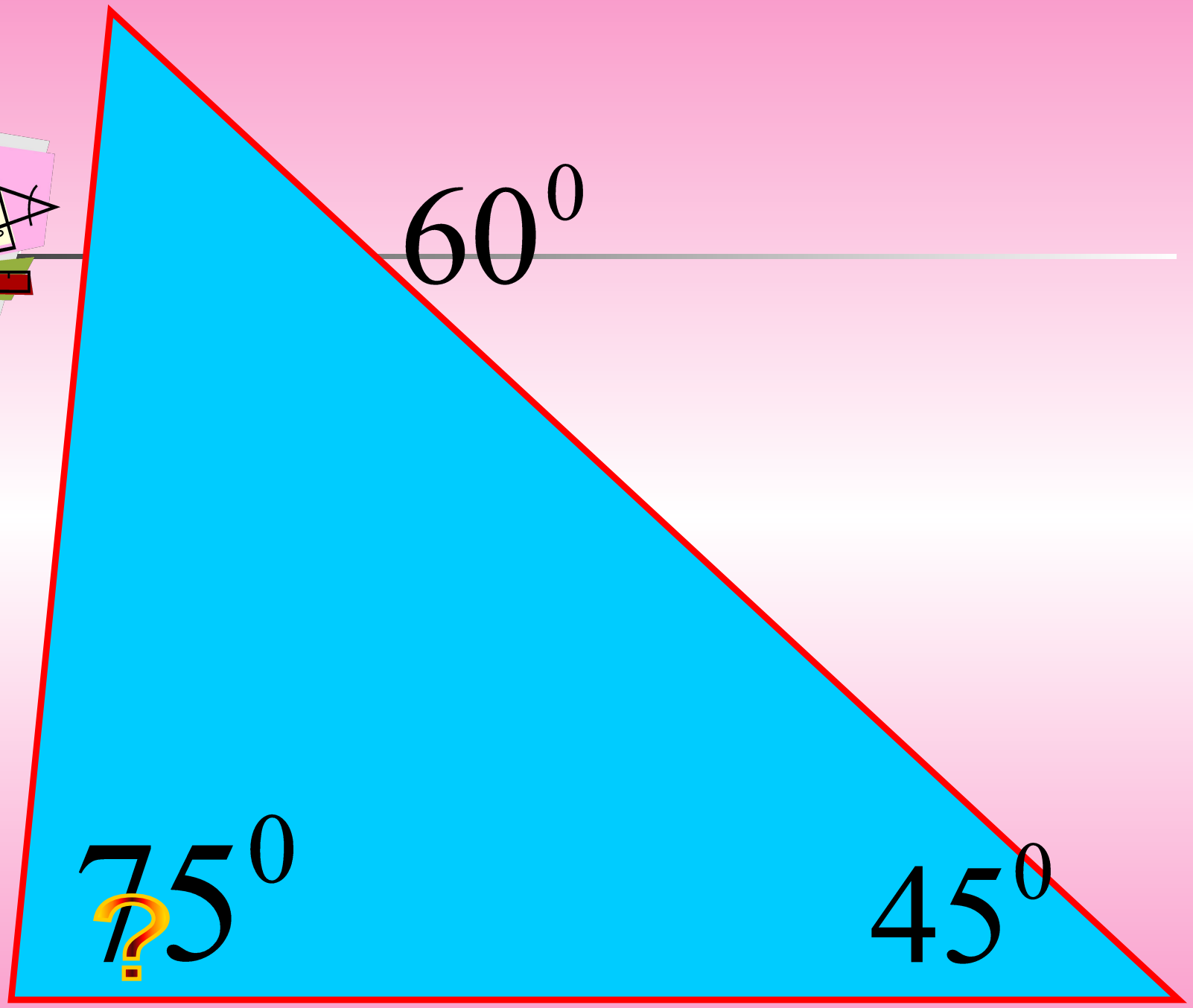
60^0
75^0
?
45^0

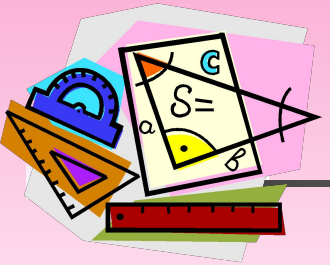

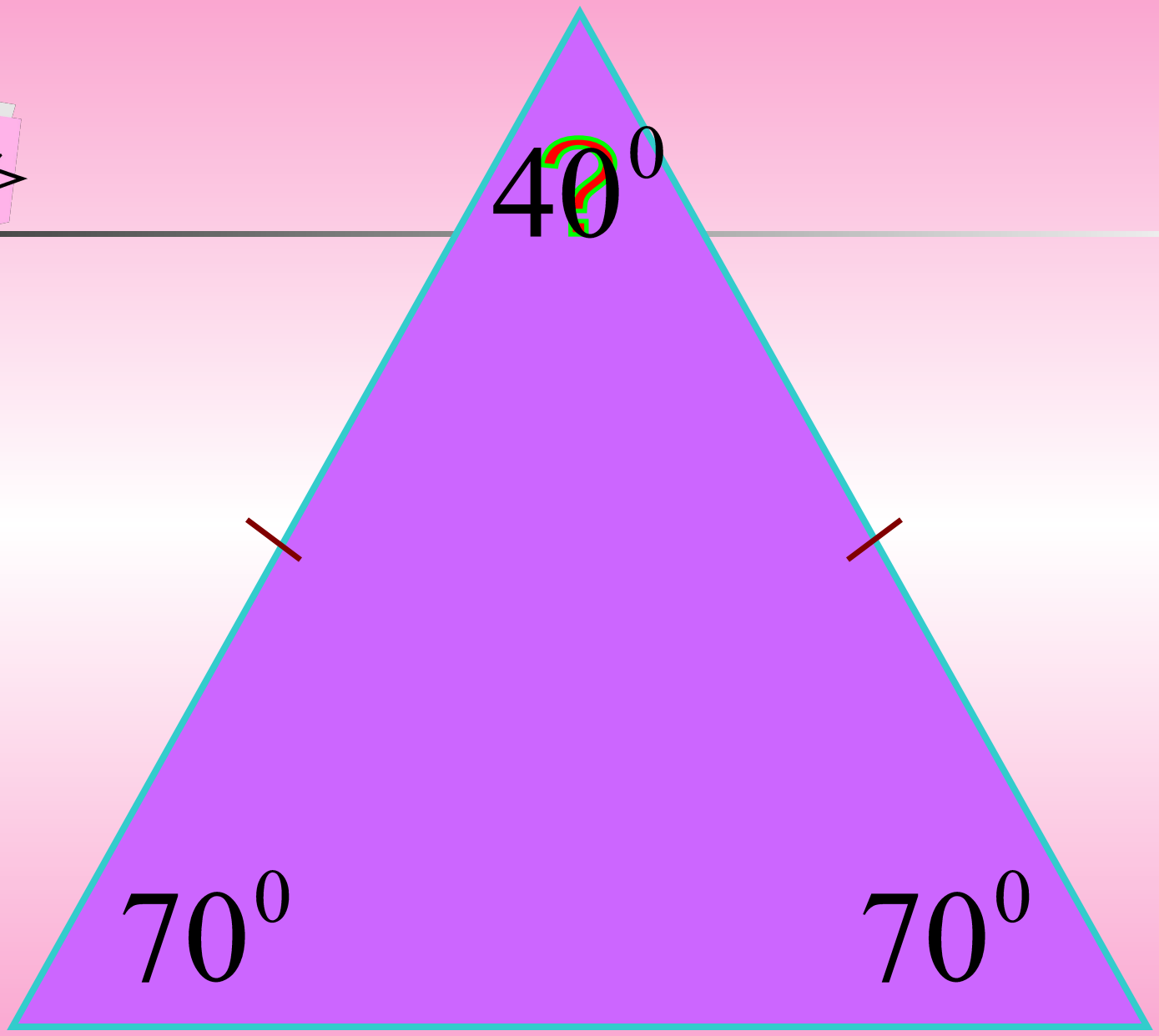
40⁰
70⁰
70⁰

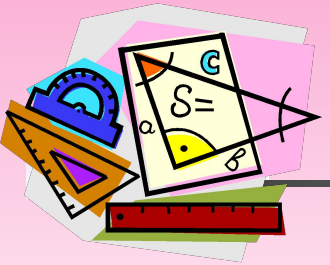

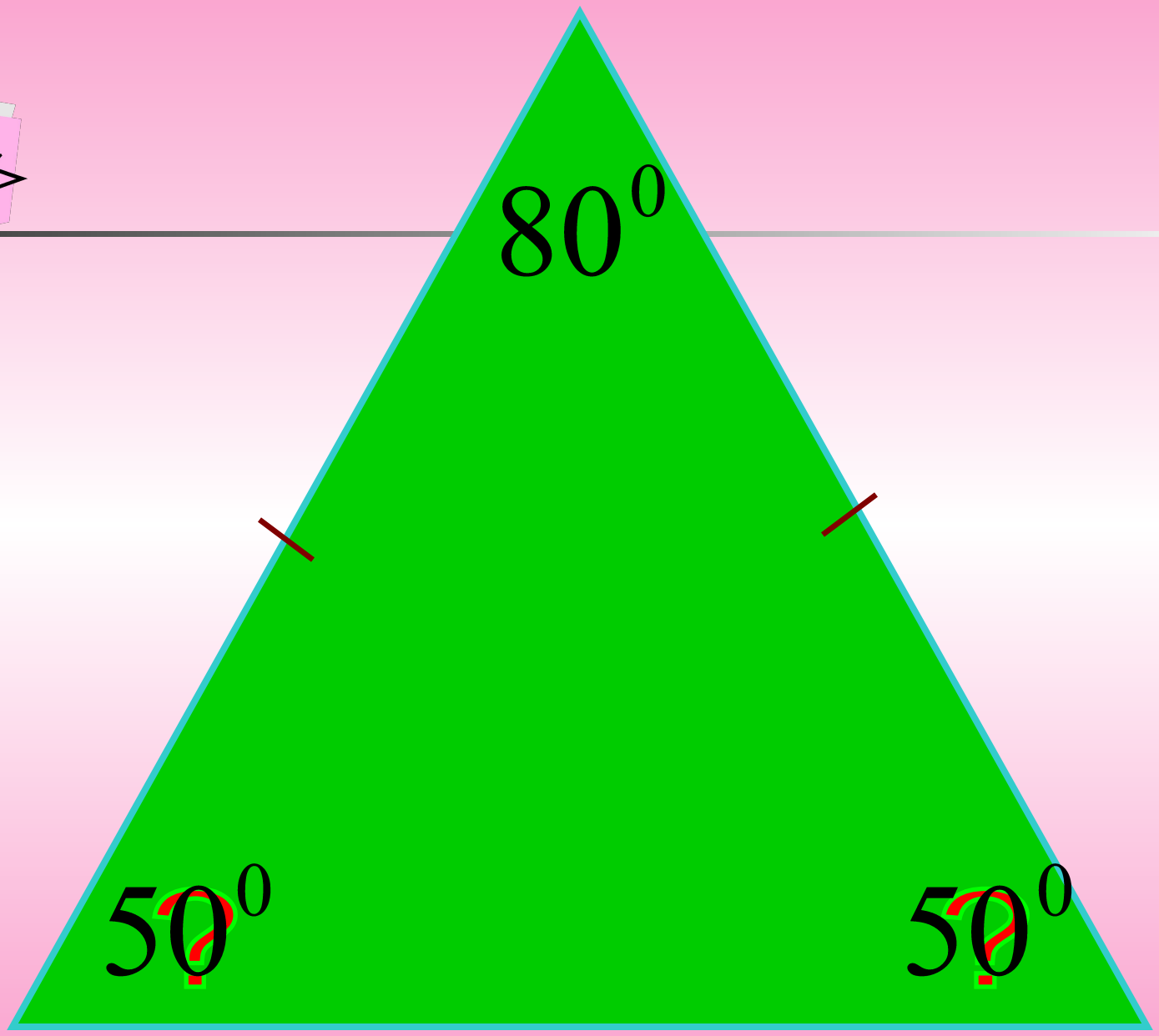

S=
a
b
c

80^0
50^0
50^0

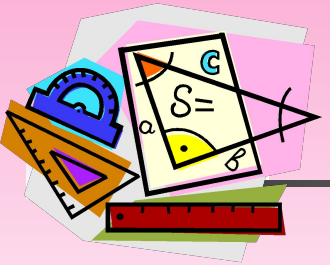

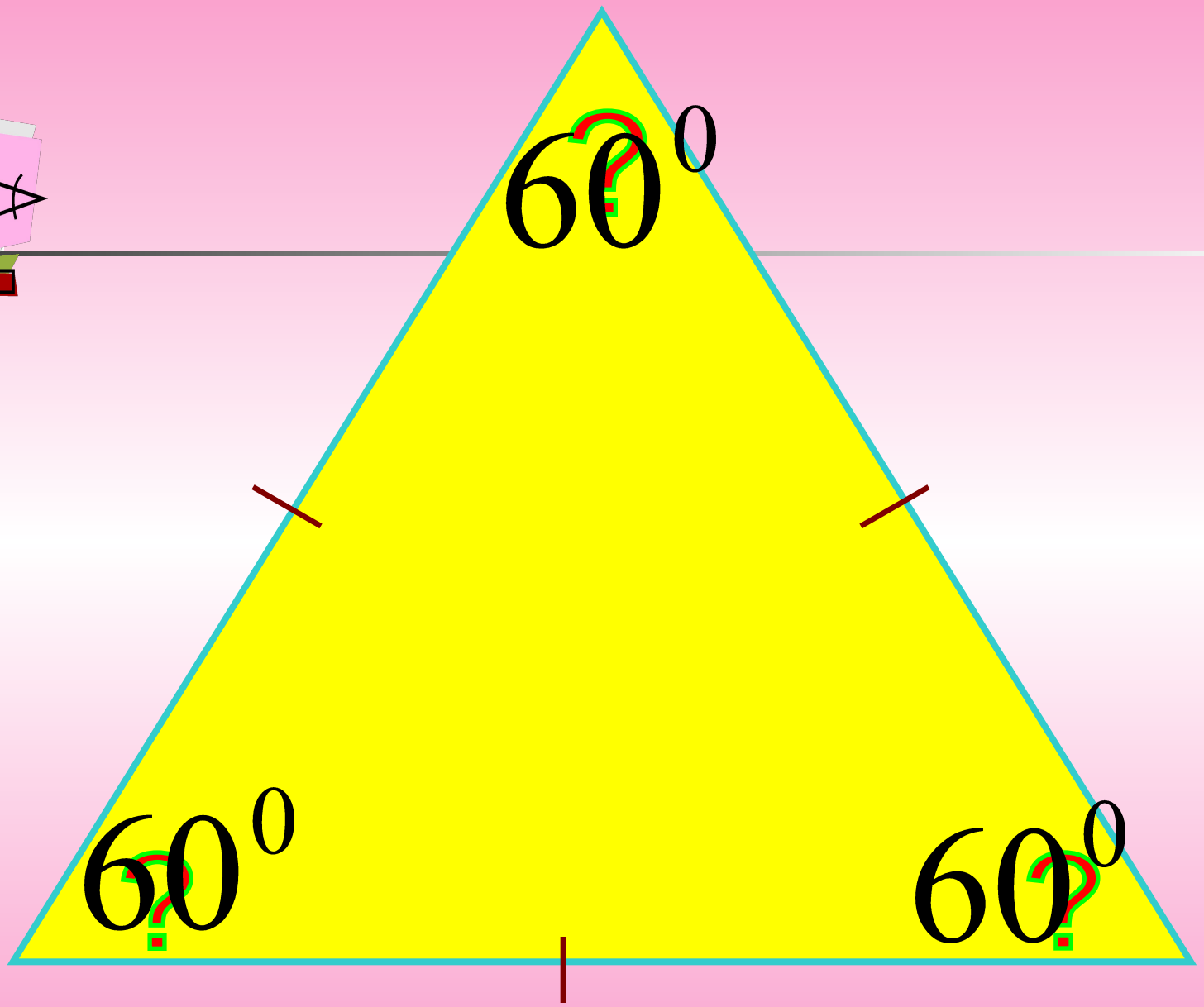
60⁰
60⁰
60⁰

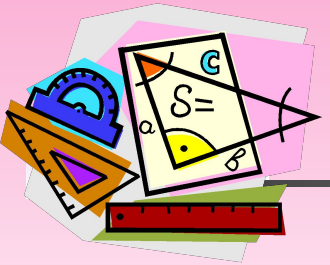

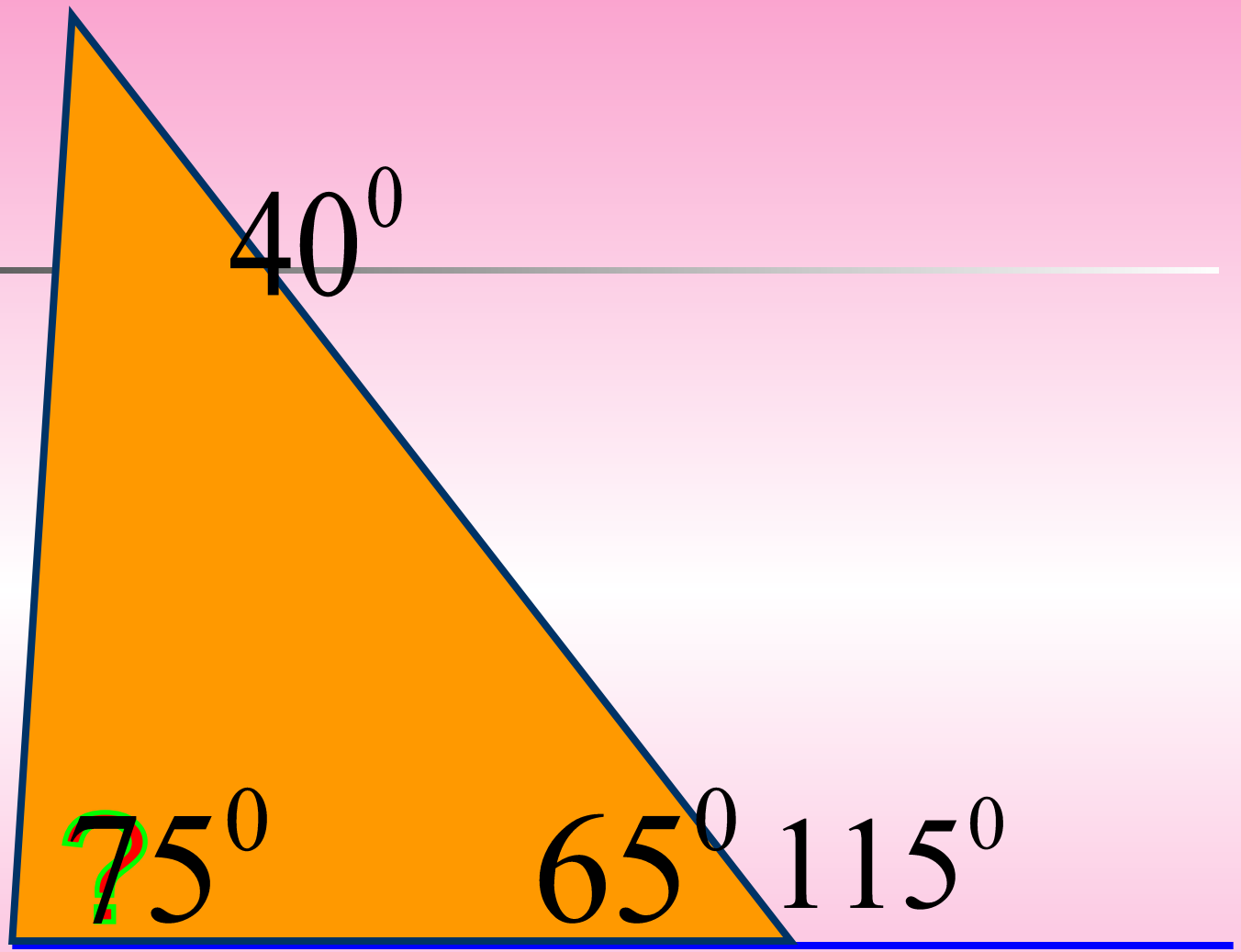
40^0
?
75^0
65^0
115^0

Найдите углы треугольника

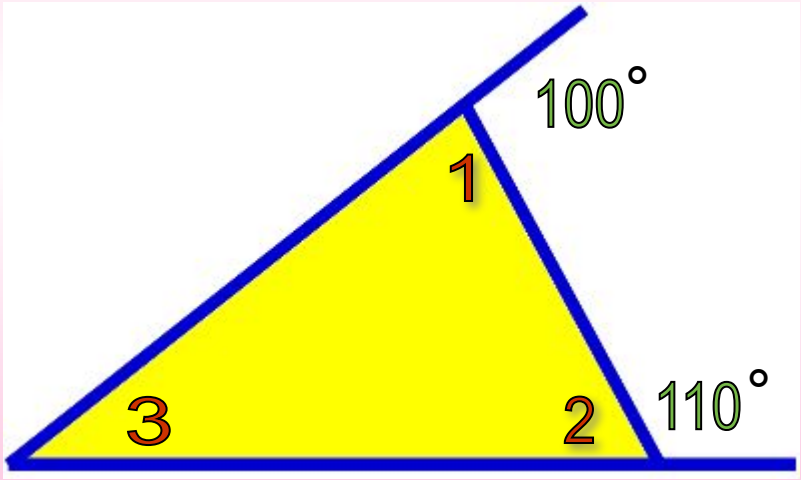

$\angle 1 = 180° - 100° = 80°$

$\angle 2 = 180° - 110° = 70°$

$\angle 3 = 180° - (80° + 70°) =$

$= 30°$

Ответ: 80 °,70°, 30°.

Самостоятельная работа по карточкам (№121, стр 52)

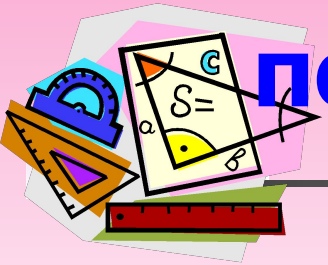

1) ∠ CBA=36°

2) ∠ CBA=40°

∠ACB=78°

3) ∠ CAB=24°

∠CBA=43°

∠ACB=113°

Отметки:

6 – «5»

5 – «4»

3,4 – «3»

0,1,2 – «2»

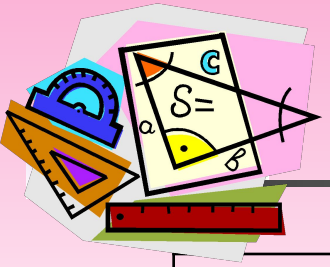

Заполните таблицу, получите имя древнегреческого ученого

	1	2	3	4	5	6
∠A	25°	35°		135°		90°
∠B	75°		57°		60°	60°
∠C		35°	33°	90°	60°	

Таблица возможных ответов

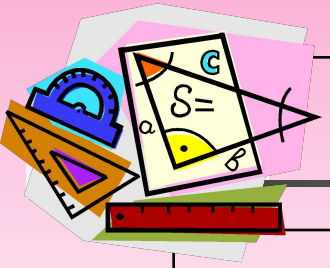

Е 80°	П 60°	Т 100°
Р 40°	В 110°	М 70°
К 50°	Д 30°	К 35°
Н 45°	Л -	Б 35°
И 60°	С 0°	Г 85°

Е в к л и д

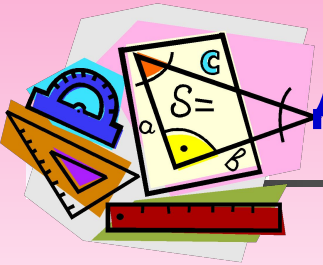

Евклид (3 в. до н. э) – древнегреческий математик

«К геометрии нет царской дороги»

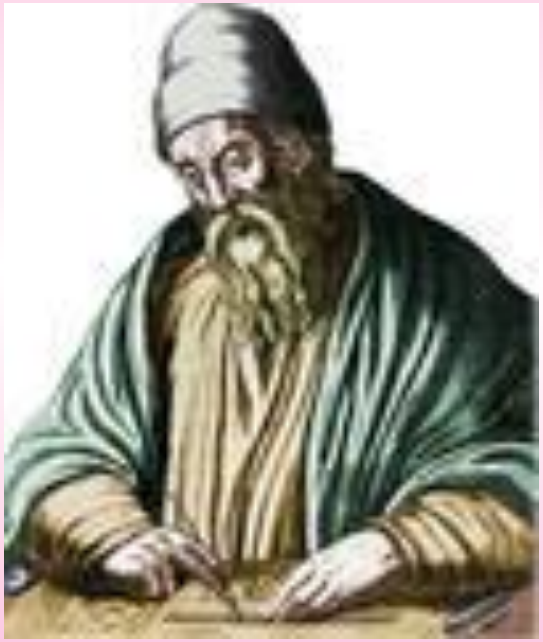

Главный труд - «Начала» (15 книг)

Найди ошибку, предложи правильные варианты

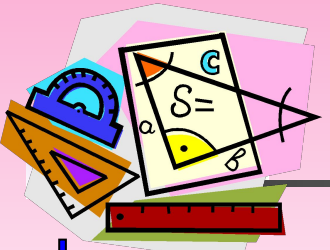

I вариант

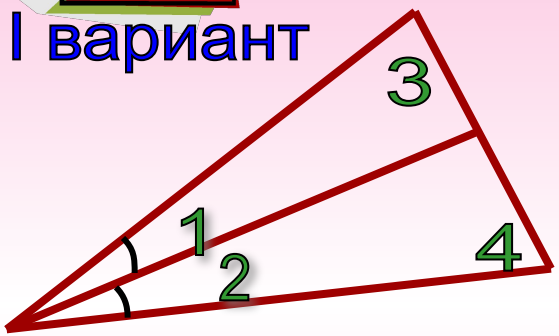

$\angle 2=40°$

$\angle 3=40°$

$\angle 4=40°$

II вариант

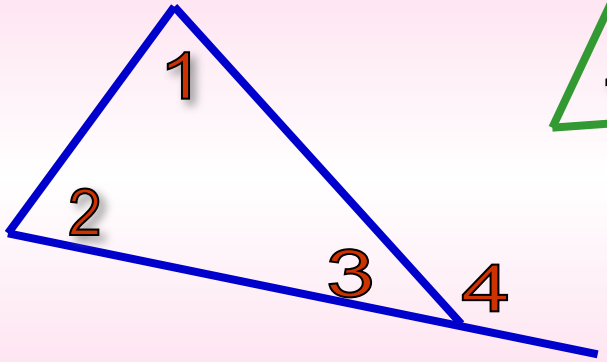

$\angle 1=100°$

$\angle 2=60°$

$\angle 4=120°$

III вариант

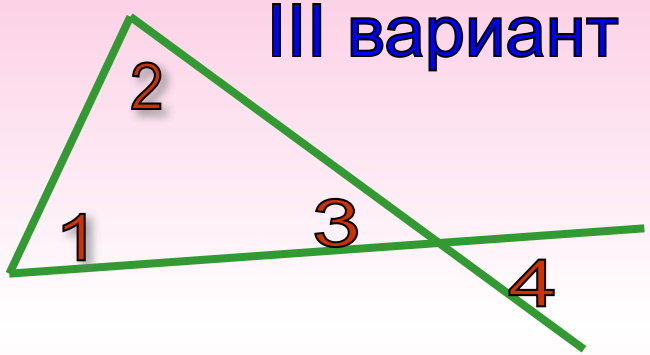

$\angle 1=65°$

$\angle 2=75°$

$\angle 4=50°$

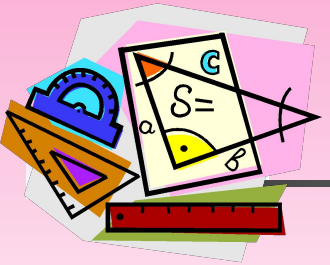

Найдите ∠ACD (№66, стр 82)

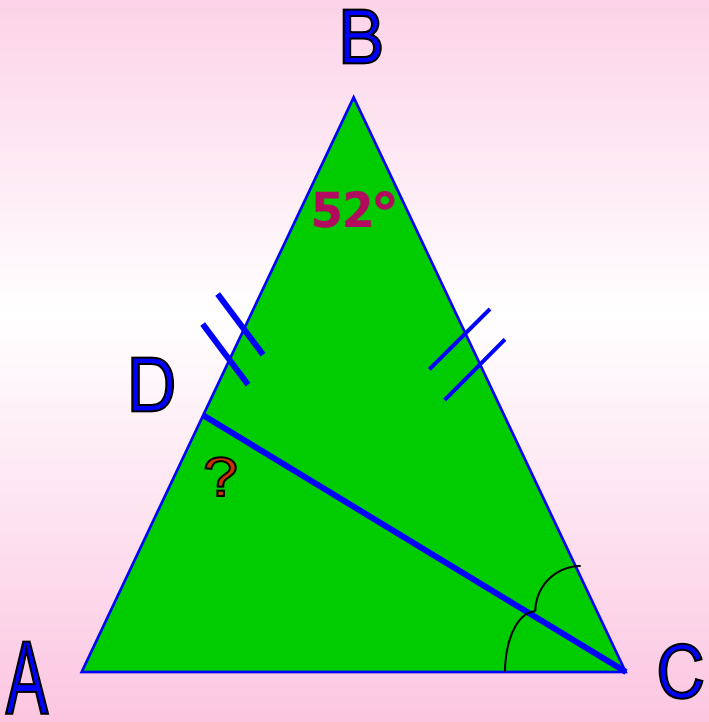

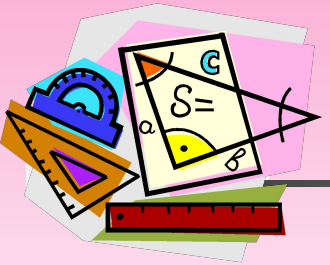

∠A=

∠BCA=

∠DCA=

∠CDA=

Домашнее задание

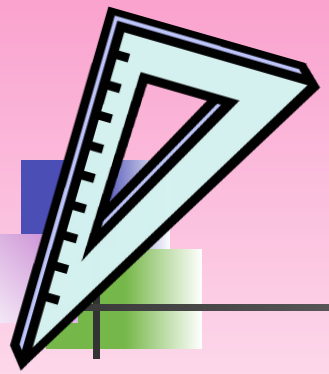

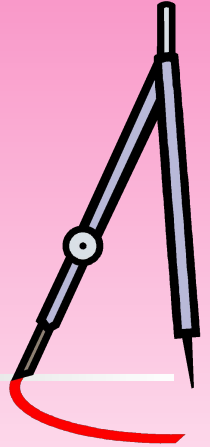

- Учебник: №№ 1198, 1200

Путь познания увлекателен, но не усыпан розами.

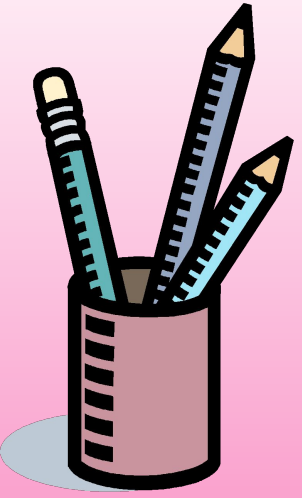

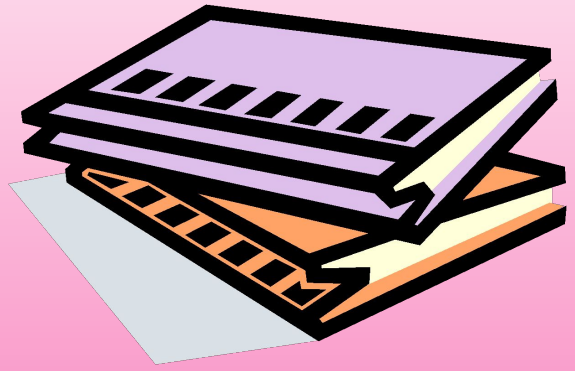