Задачи по геометрии и для 10 класса

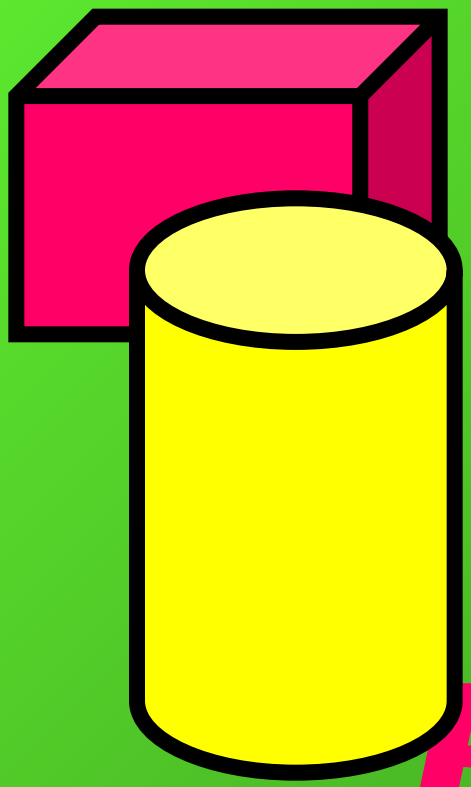

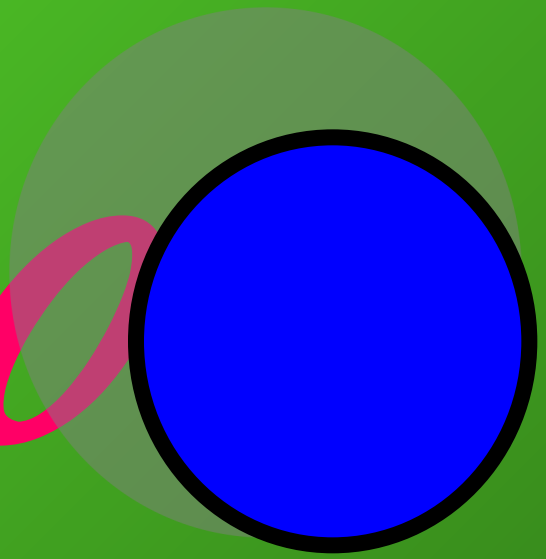

Учитель:Ледовская О.М.

Уроки по теме:

Аксиомы стереометрии и некоторые следствия из них

Урок № 1.

Тема урока:
Стереометрия.

Аксиомы стереометрии.

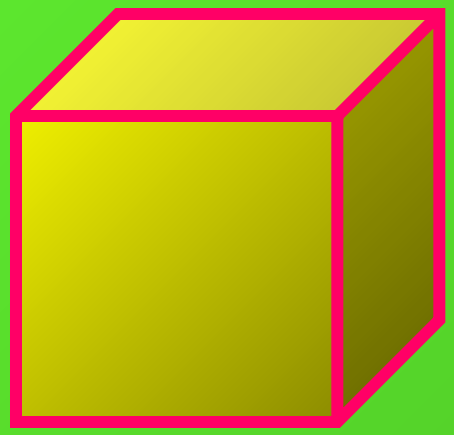

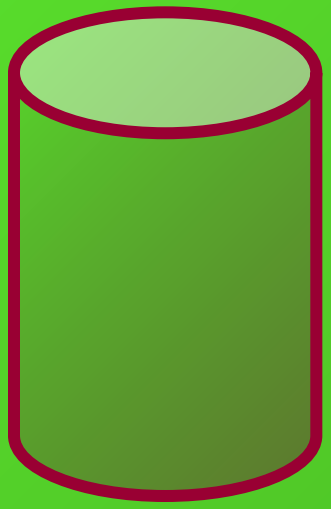

ПЛАН УРОКА:

1. *Что такое стереометрия?*
2. *Аксиомы стереометрии.*
3. *Решение задач.*
4. *Итог урока.*

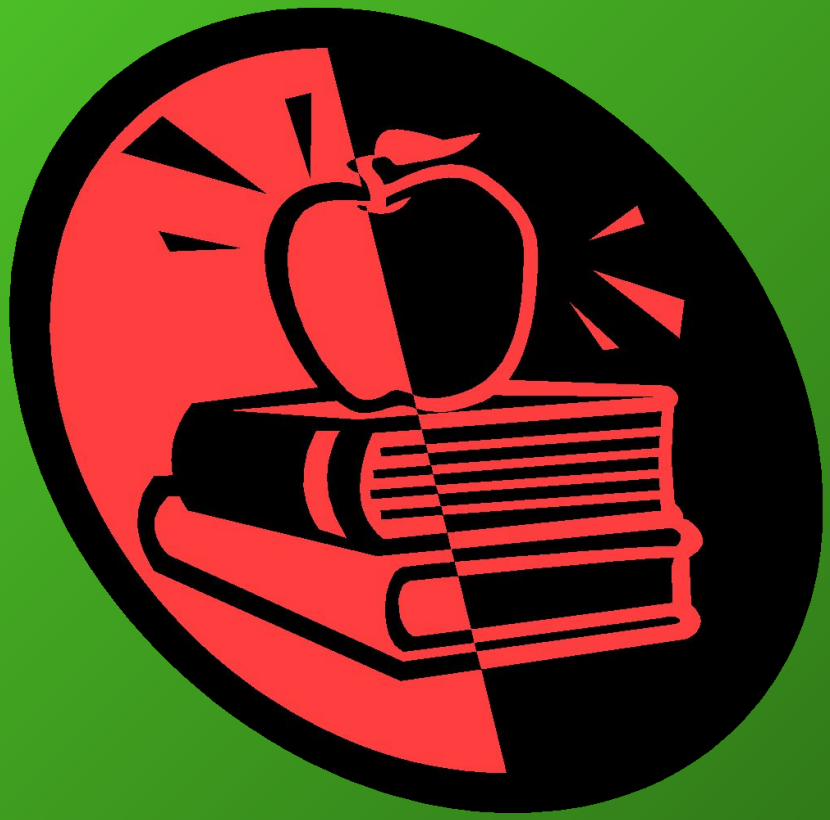

Планиметрия

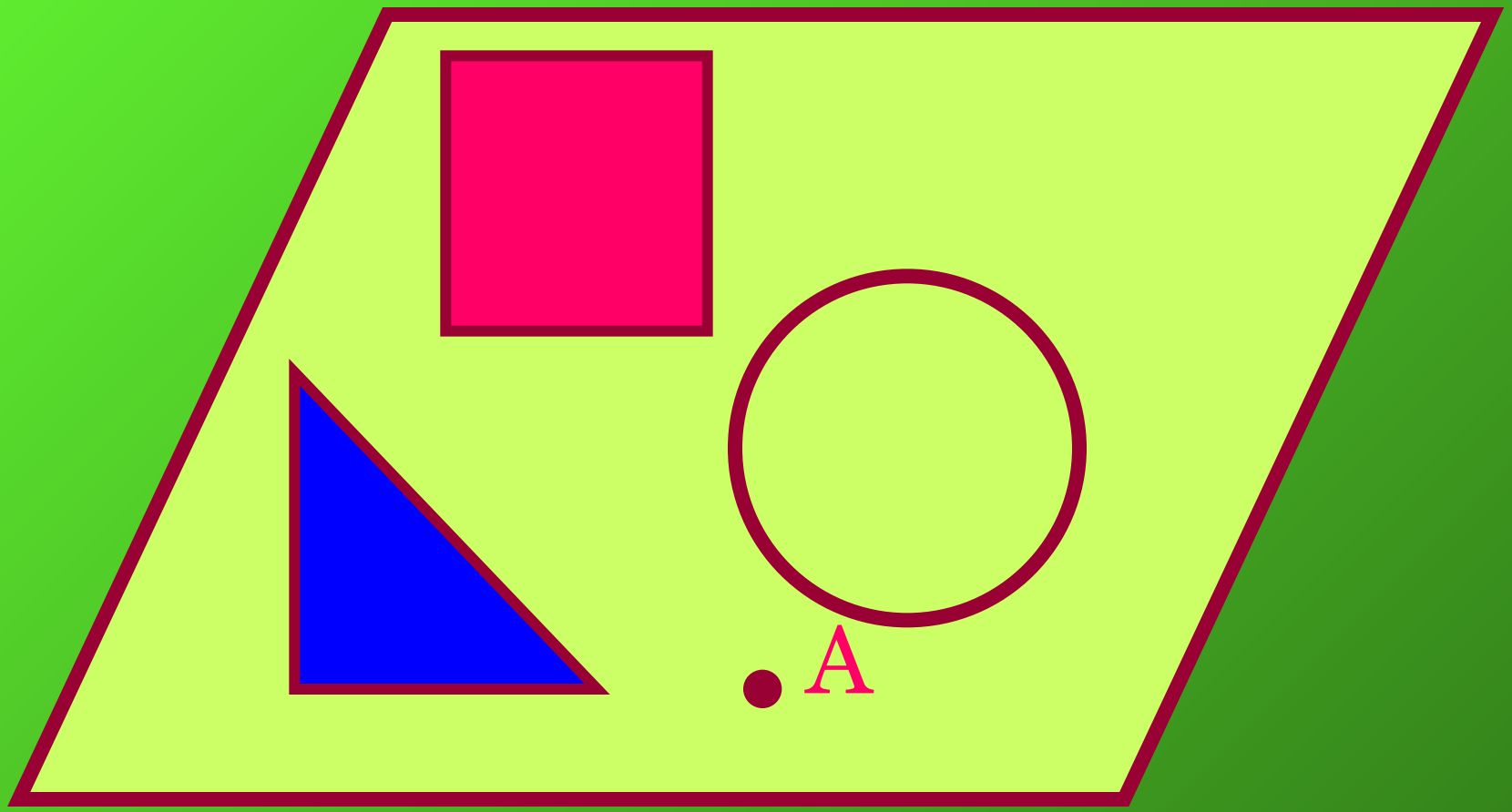

Стереометрия **– это раздел геометрии,в котором изучаются фигуры в пространстве.**

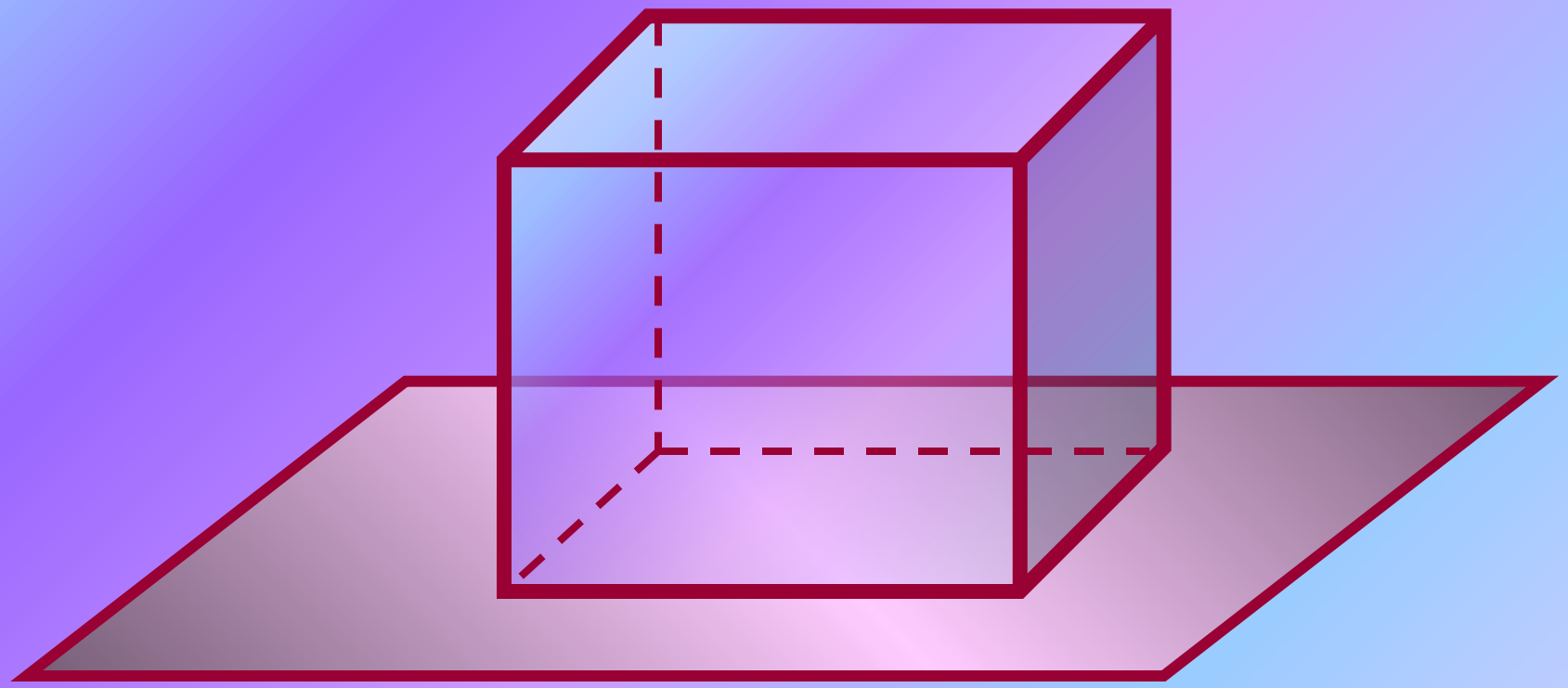

Аксиомы стереометрии

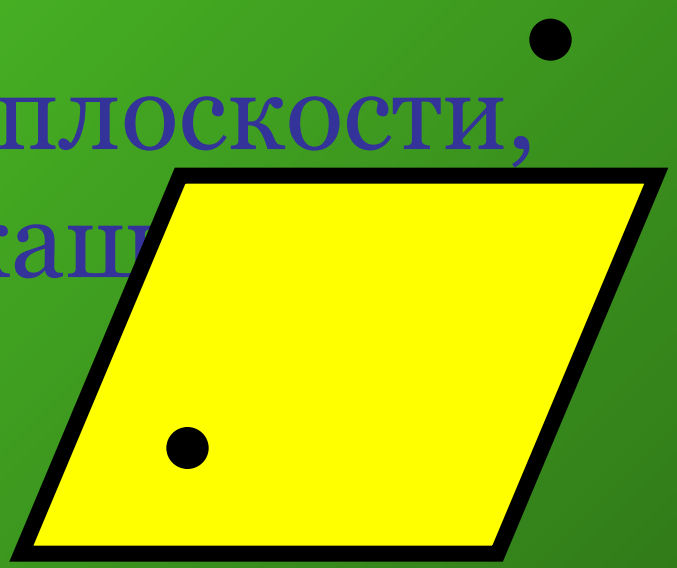

Какова бы ни была плоскость, существуют точки, принадлежащие этой плоскости, и точки,не принадлежащ

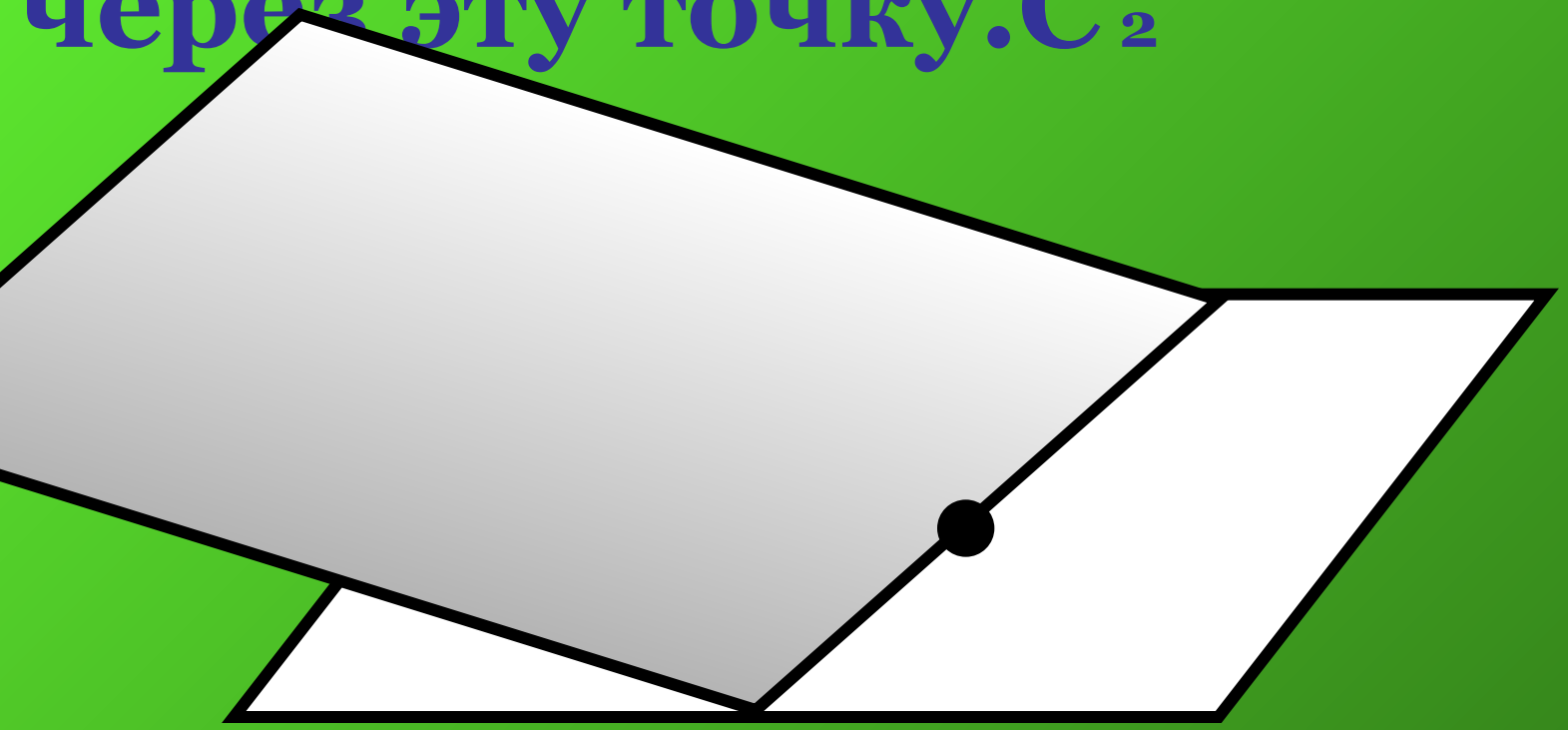

Если две различные плоскости имеют общую точку,то они пересекаются по прямой,проходящей через эту точку.С 2

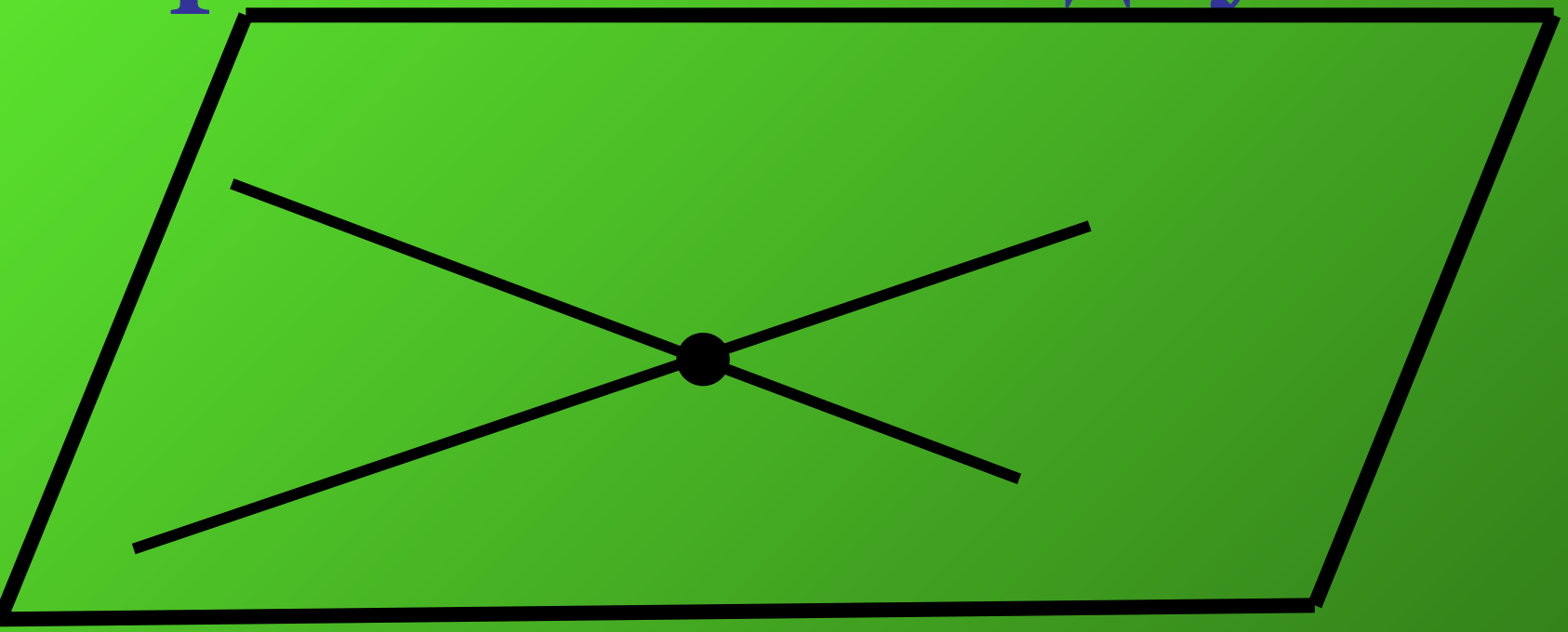

Если две различные прямые имеют общую точку,то через них можно провести плоскость, и притом только одну. C_3

Аксиомы планиметрии

- 1.Какова бы ни была прямая,существуют точки,принадлежащие этой прямой,и точки,не принадлежащие ей.Через любые две точки можно провести прямую,и только одну.
- 2.Из трех точек на прямой одна и только одна лежит между двумя другими.
- 3.Каждый отрезок имеет определенную длину,большую нуля.Длина отрезка равна сумме длин частей,на которые он разбивается любой его точкой.
- 4.Прямая,принадлежащая плоскости,разбивает эту плоскость на две полуплоскости.
- 5.Каждый угол имеет определенную градусную меру,большую нуля.Развернутый угол равен 180.Градусная мера угла равна сумме градусных мер углов,на которые он разбивается любым лучом,проходящим между его сторонами.
- 6.На любой полупрямой от ее начальной точки можно отложить отрезок заданной длины,и только один.
- 7.От полупрямой на содержащей ее плоскости в заданную полуплоскость можно отложить угол с заданной градусной мерой,меньшей 180,и только один.
- 8.Каков бы ни был треугольник,существует равный ему треугольник в данной плоскости в заданном расположении относительно данной полупрямой в этой плоскости.
- 9.На плоскости через данную точку,не лежащую на данной прямой,можно провести не более одной прямой,параллельной данной.

Задание 1.

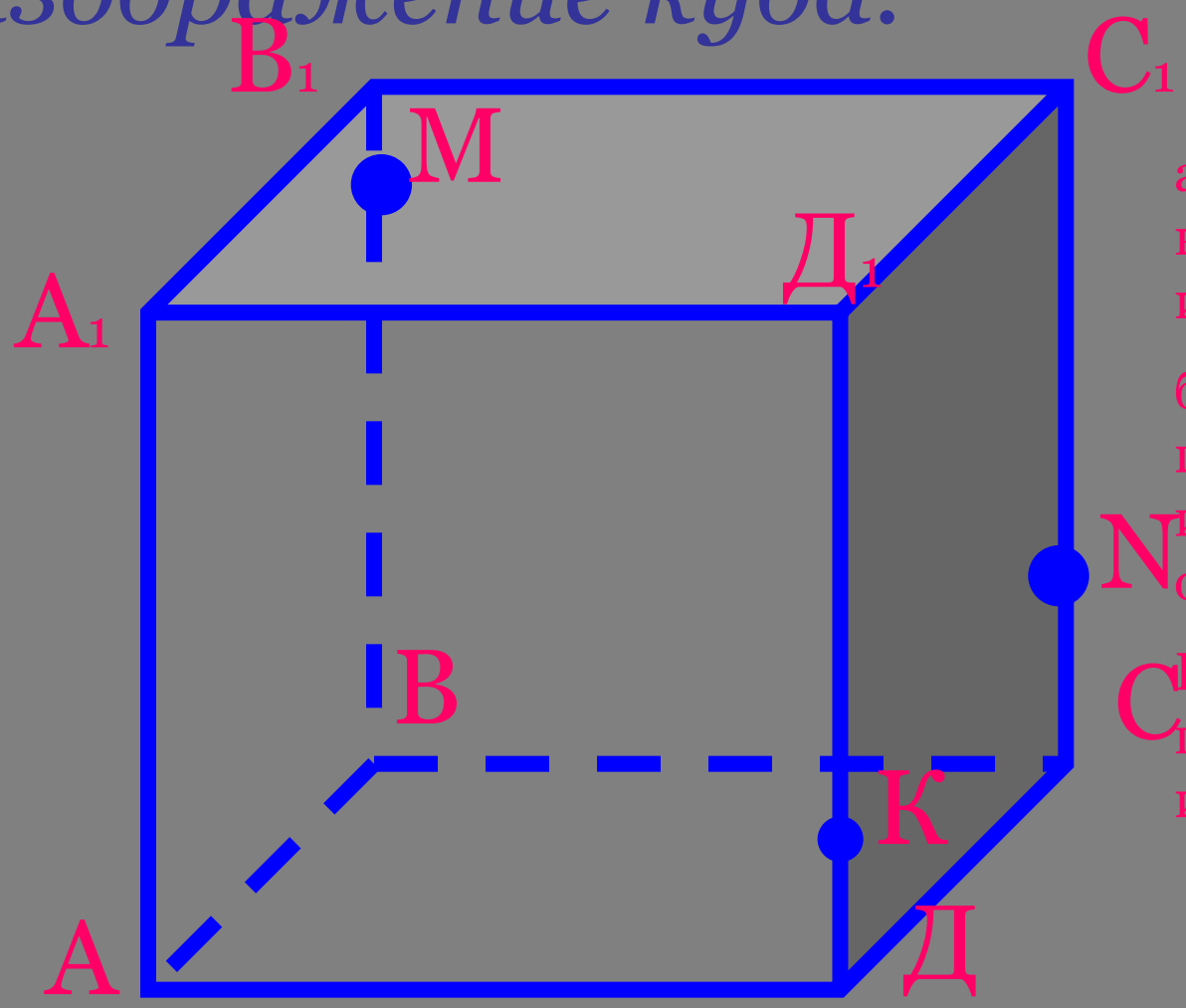

Постройте изображение куба.

а)назовите плоскости в которых лежат точки M иN;

б)найдите точку O-точку пересечения прямых MN и BC.Каким свойством обладает точка O?

в)найдите точку пересечения прямой KN и плоскости (ABC).

Задание 2.

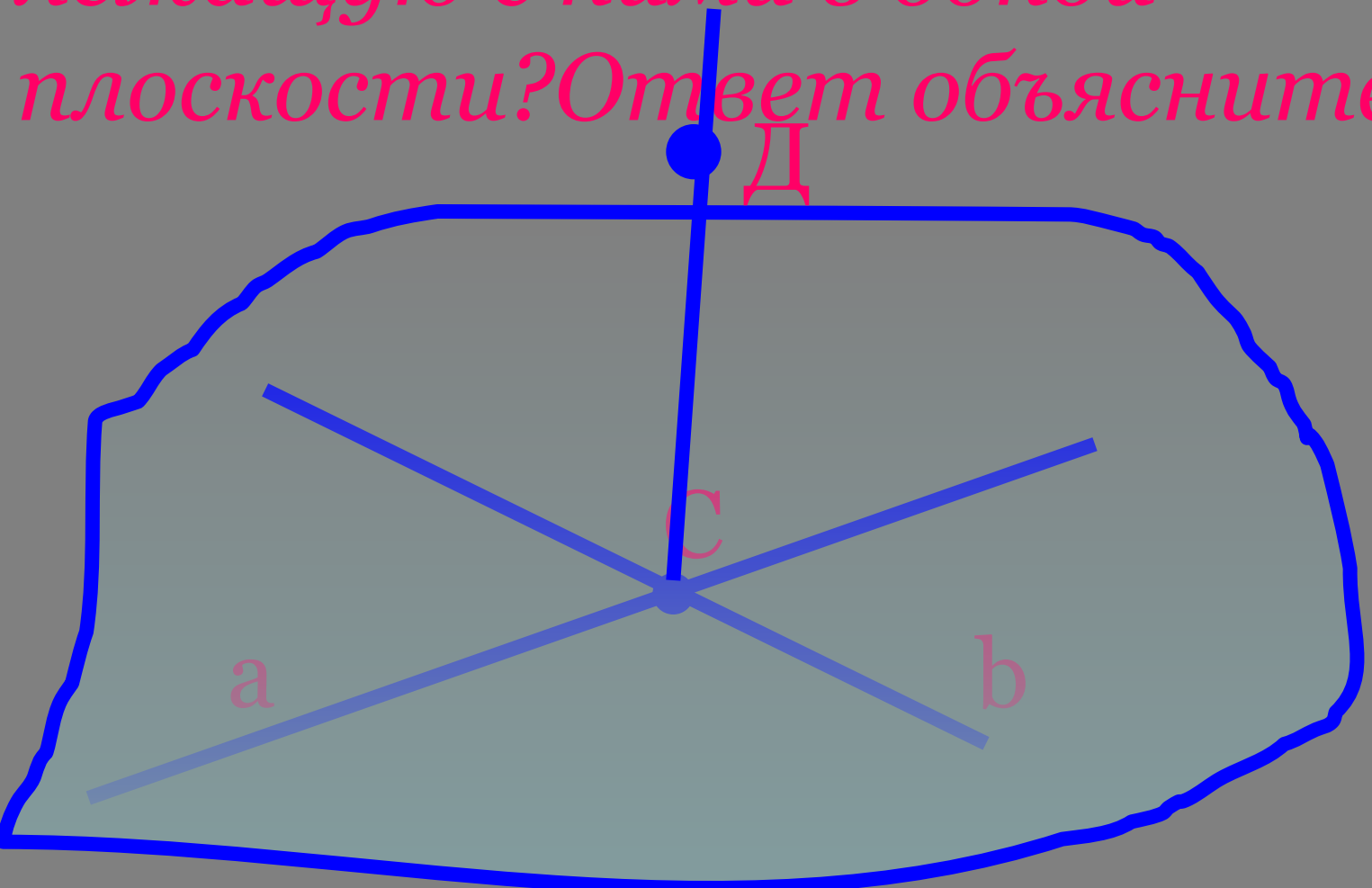

Можно ли через точку пересечения двух данных прямых провести третью прямую,не лежащую с ними в одной плоскости?Ответ объясните.

Урок по теме:

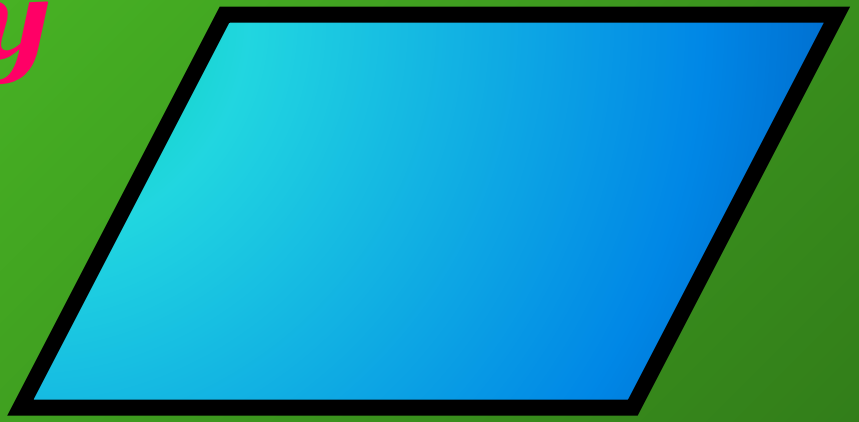

Существование плоскости,проходящей через данную прямую и данную точку

План урока

1. Устная работа
2. Объяснение нового материала
3. Решение задач
4. Домашнее задание
5. Итог урока

Устная работа

Найдите ошибку.Ответ обоснуйте

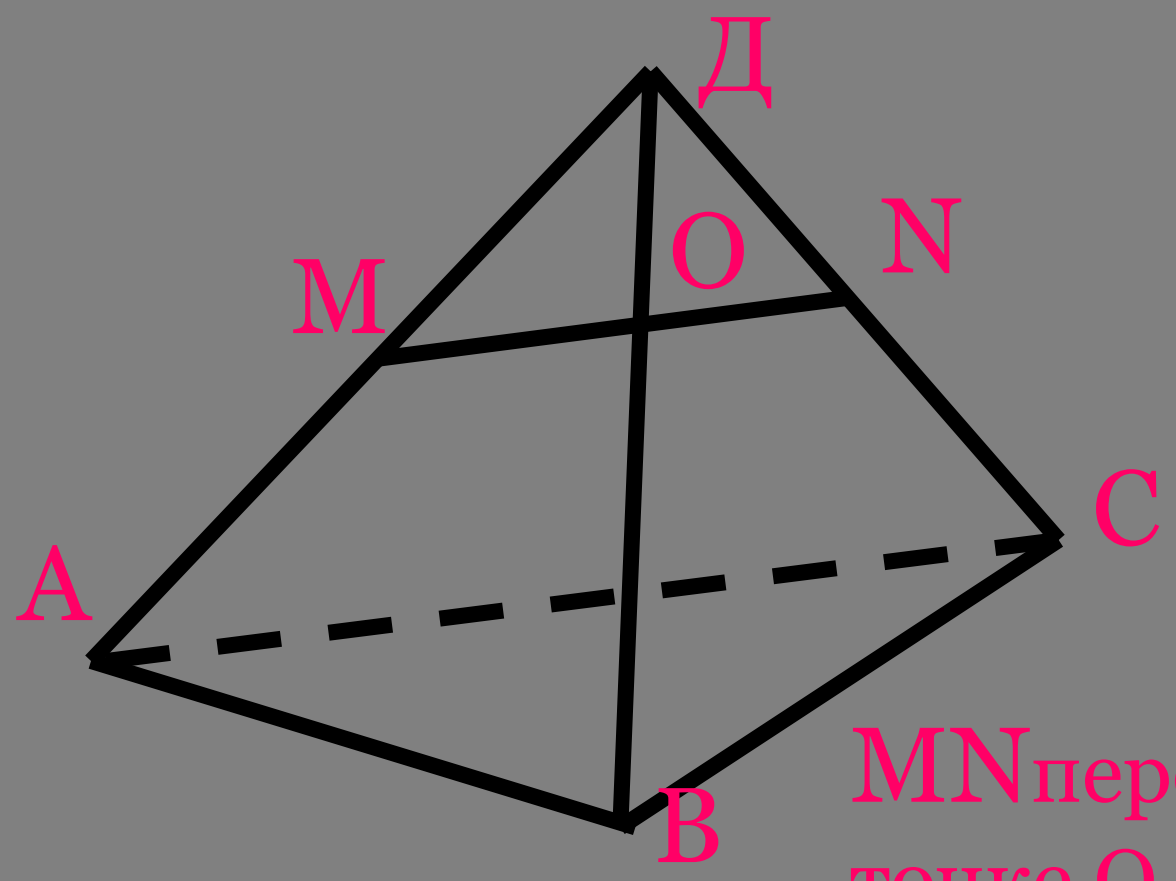

MNпересекает ВД в точке О

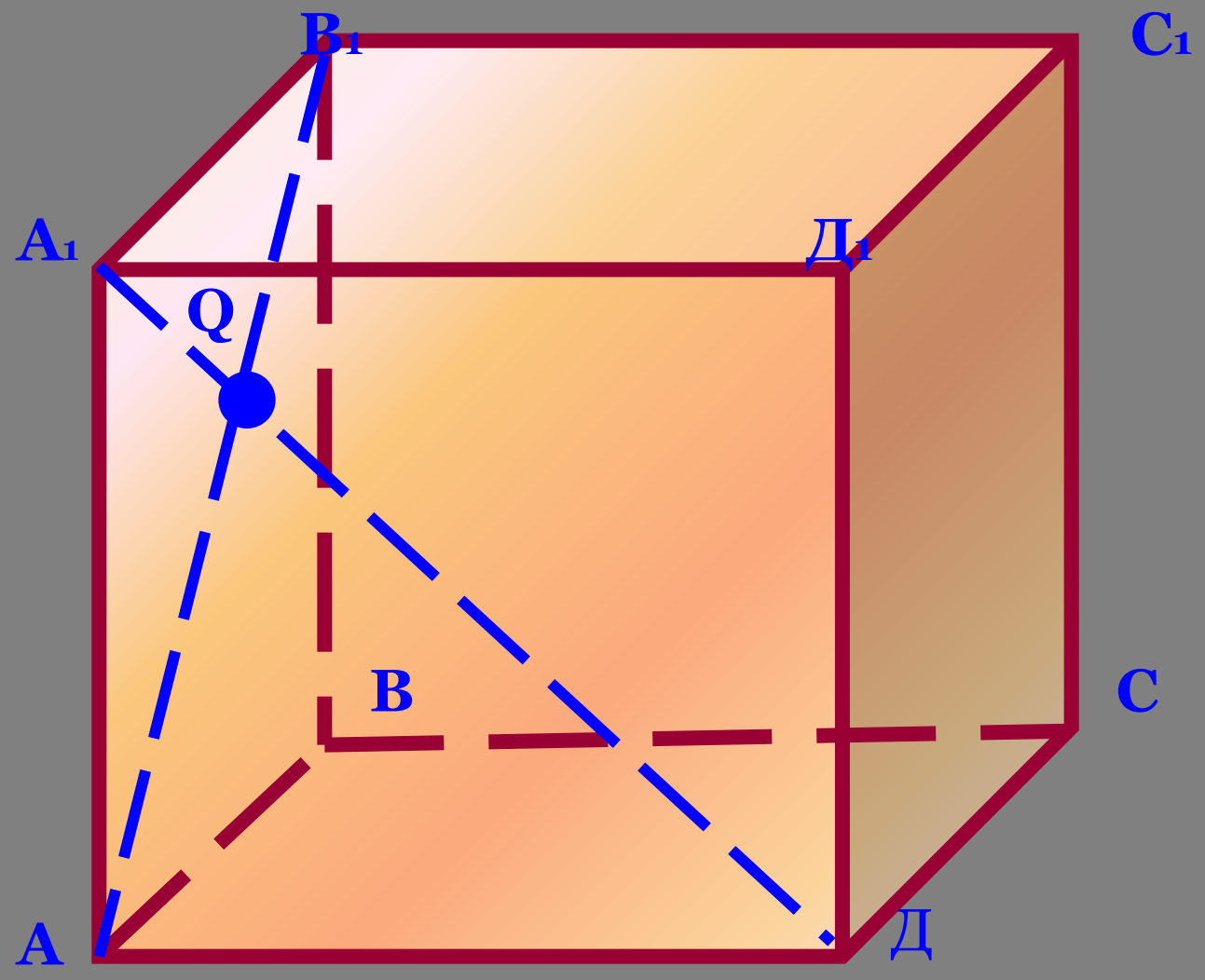

AB_1 пересекает $A_1Д$ в точке Q ?

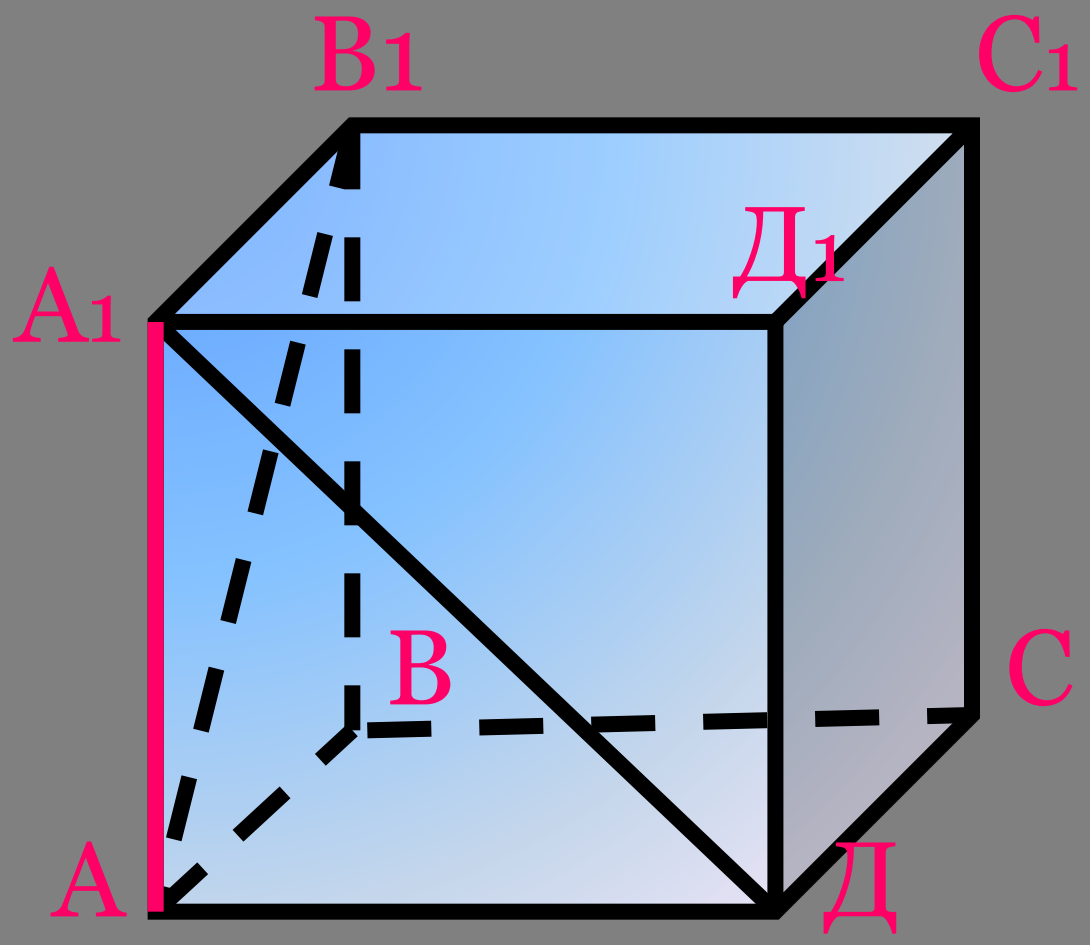

Найдите прямую пересечения плоскостей (AA_1B) и ($AA_1Д_1$).

По рисунку ответьте на вопросы.

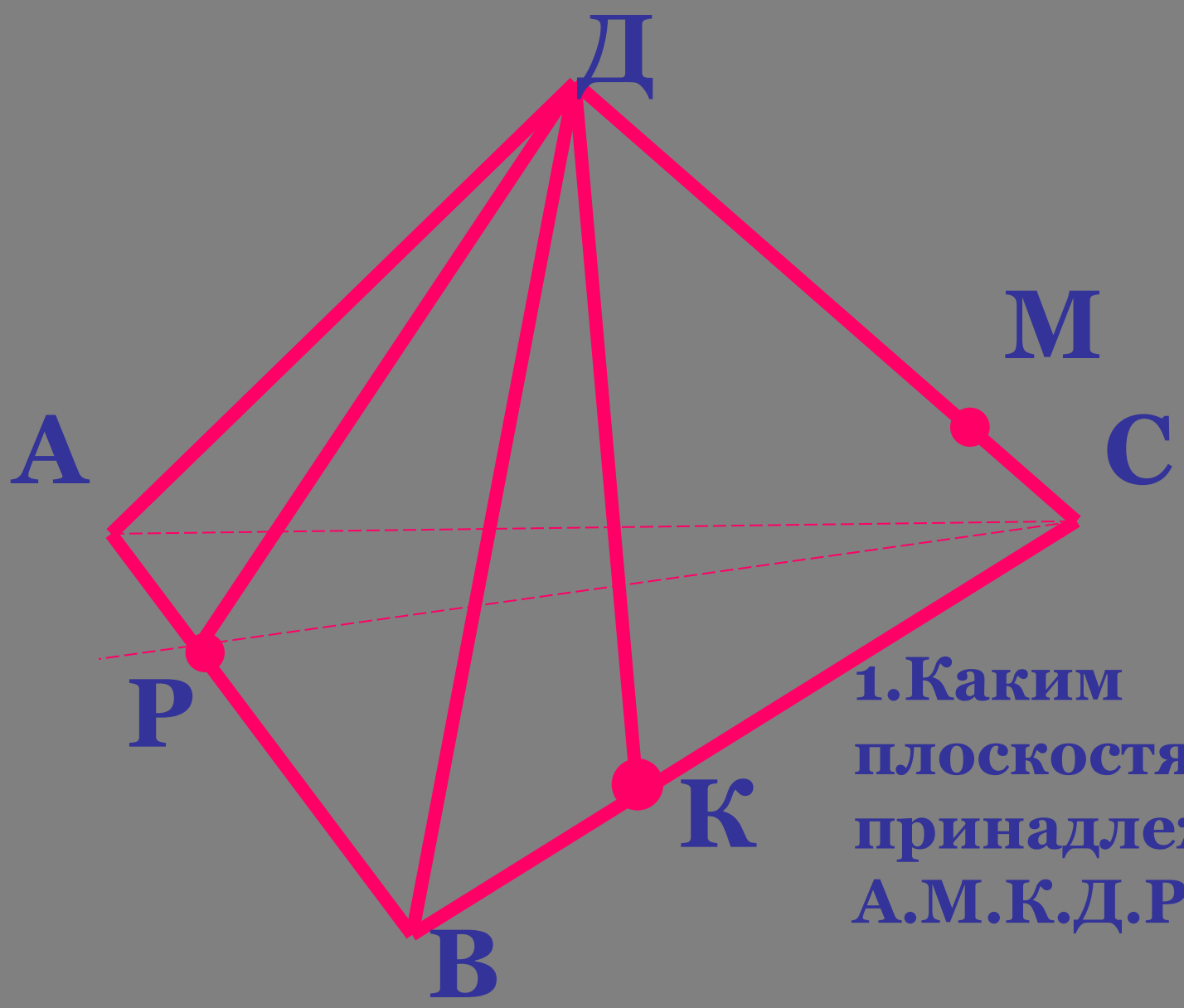

1.Каким плоскостям принадлежит точка А.М.К.Д.Р?

Теорема 1.1

Через прямую и не лежащую на ней точку можно провести плоскость,и притом только одну.

Доказательство.

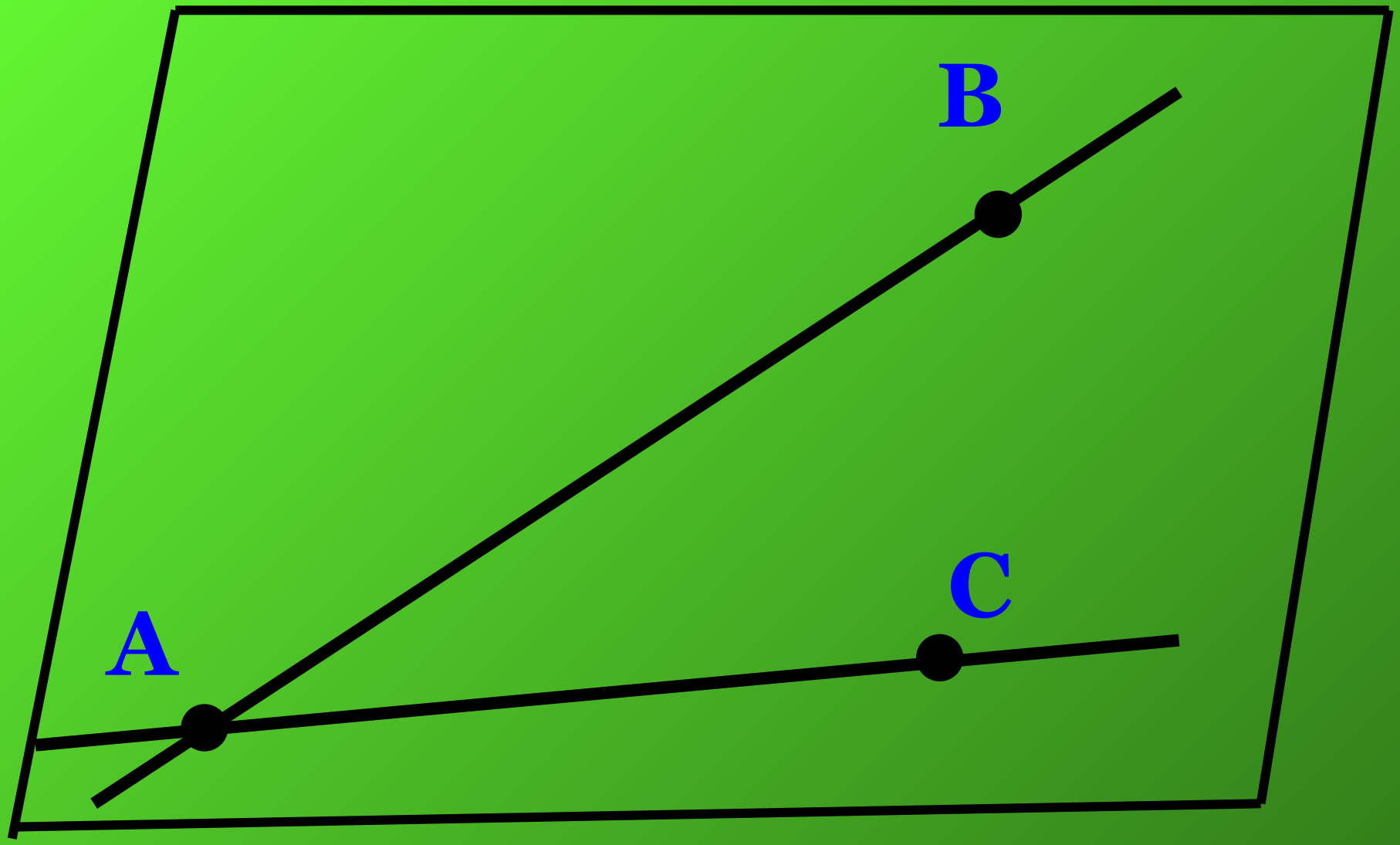

Сколько плоскостей можно провести через выделенные элементы куба?

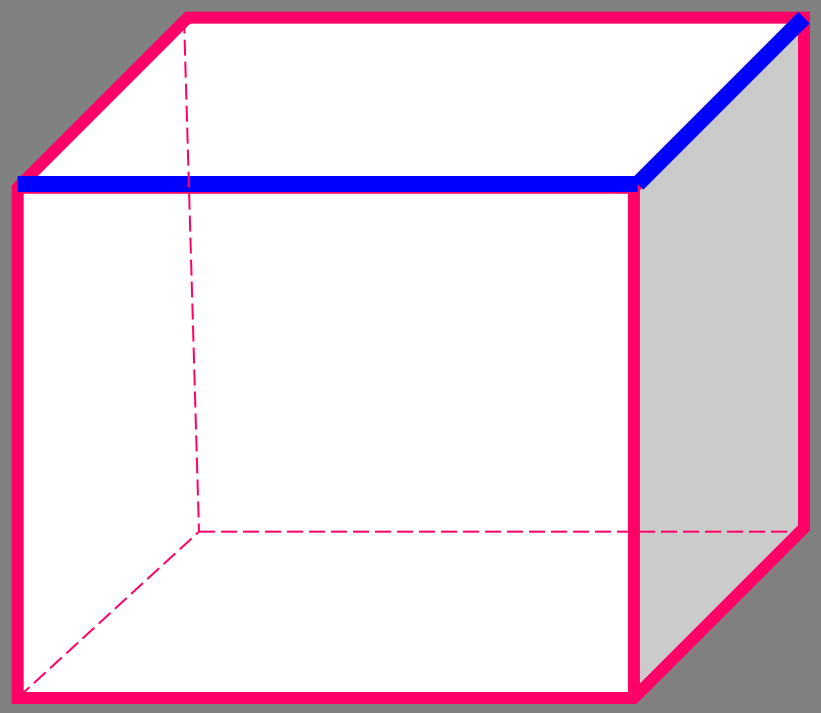

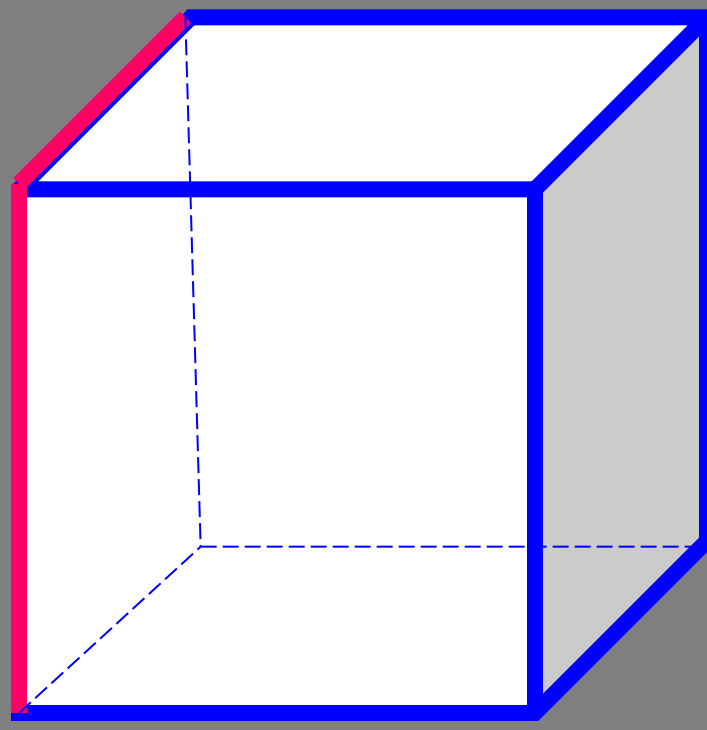

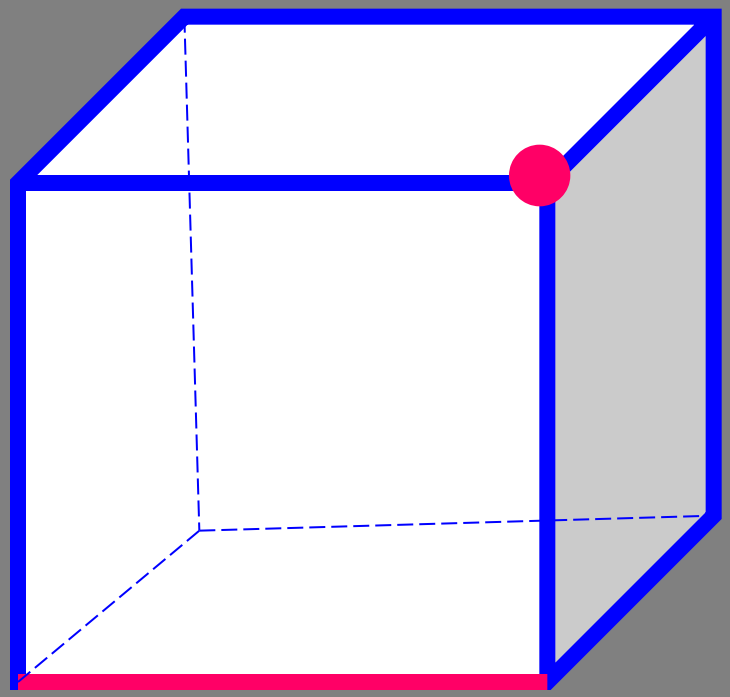

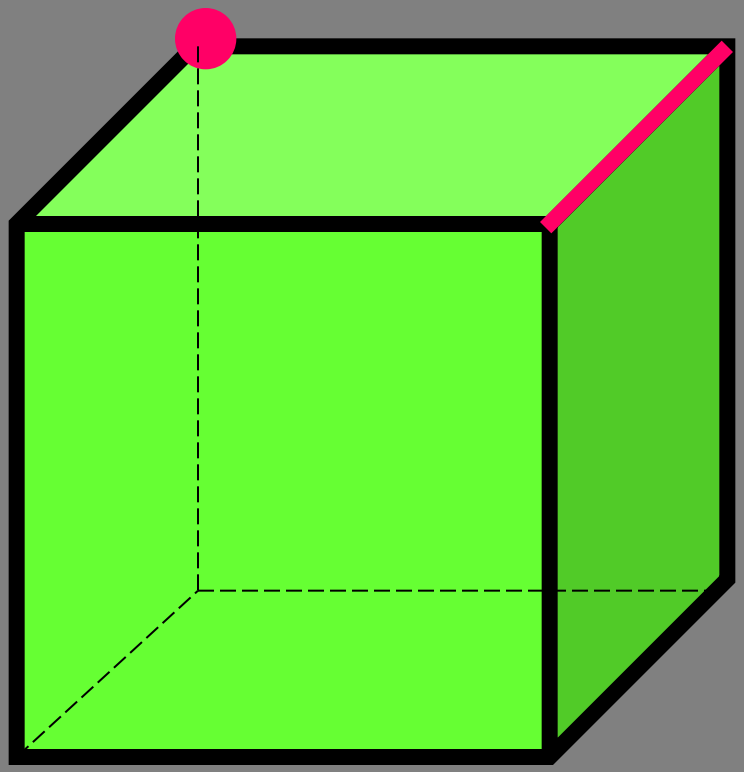

Пересечение прямой с плоскостью(п.3)

Теорема 1.2

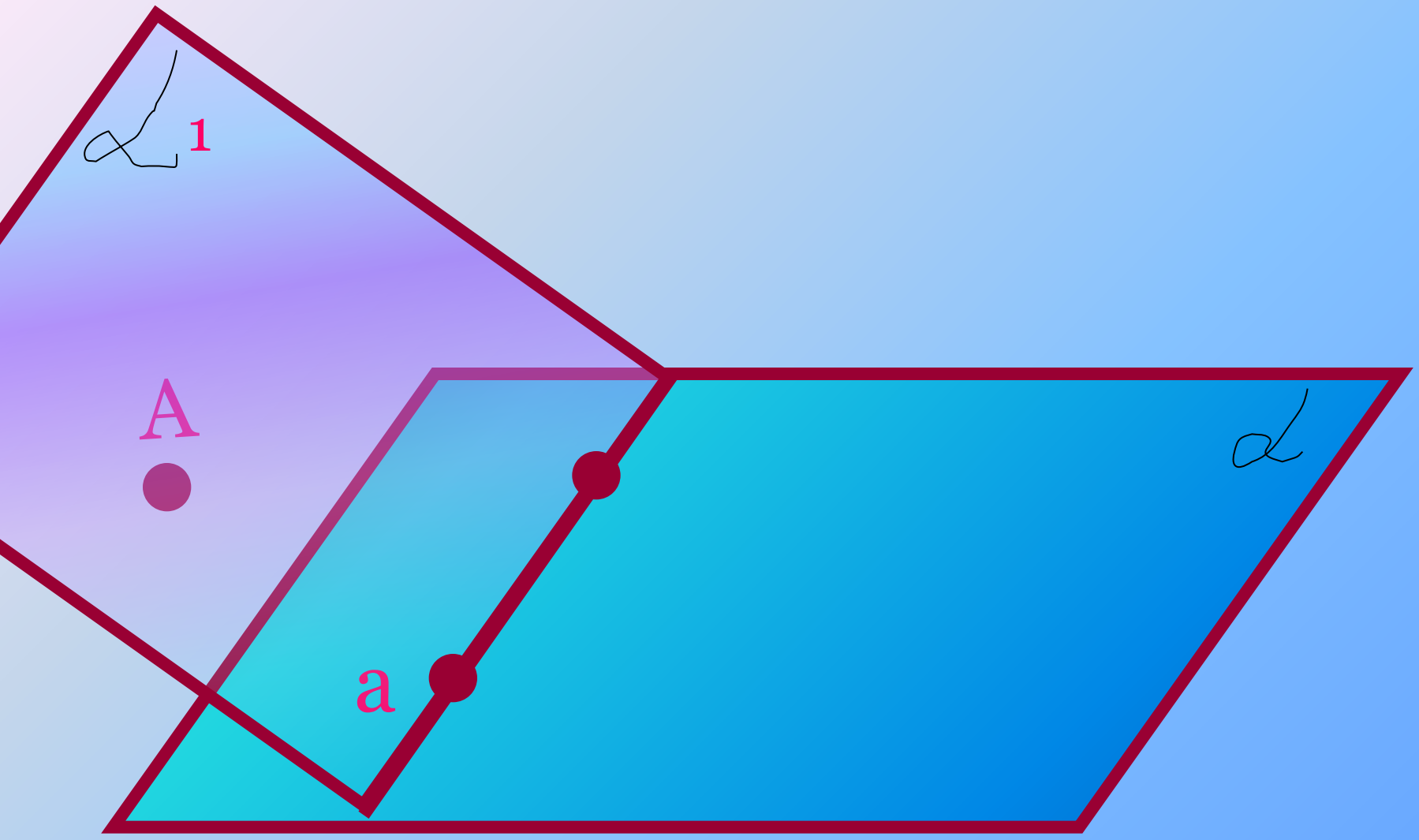

Если две точки прямой принадлежат плоскости,то вся прямая принадлежит этой плоскости.

α1
A
a
α

Из теоремы 1.2 следует:

1. Плоскость и прямая имеют одну общую точку(прямая пересекает плоскость)
2. Плоскость и прямая имеют две общие точки(прямая лежит в плоскости)
3. Плоскость и прямая не имеют общих точек(прямая и плоскость не пересекаются)

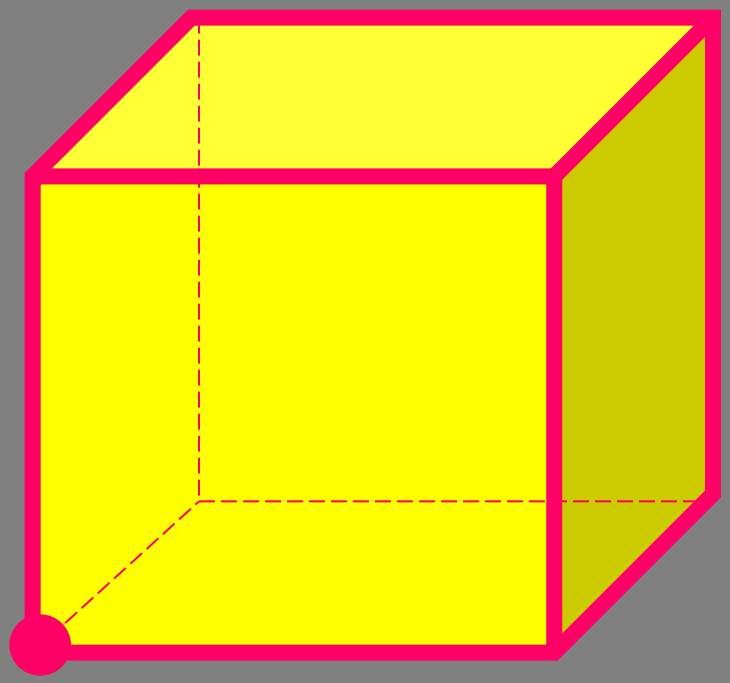

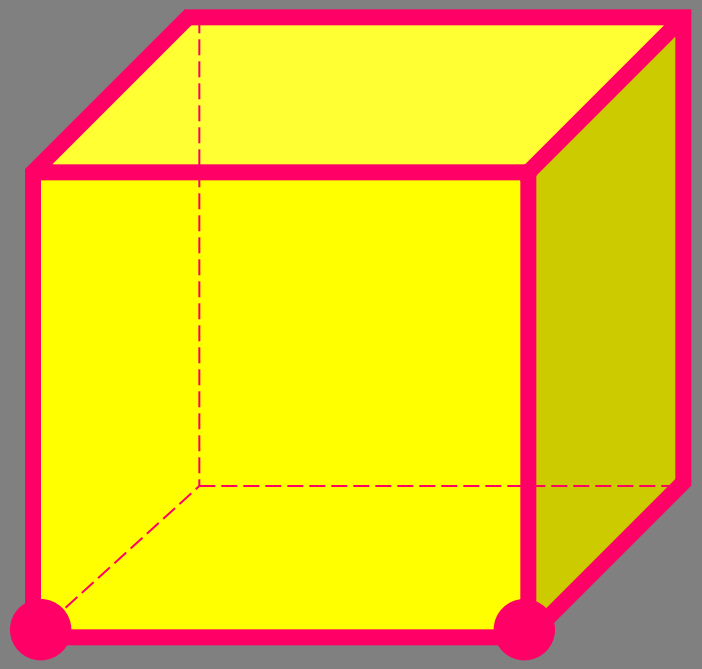

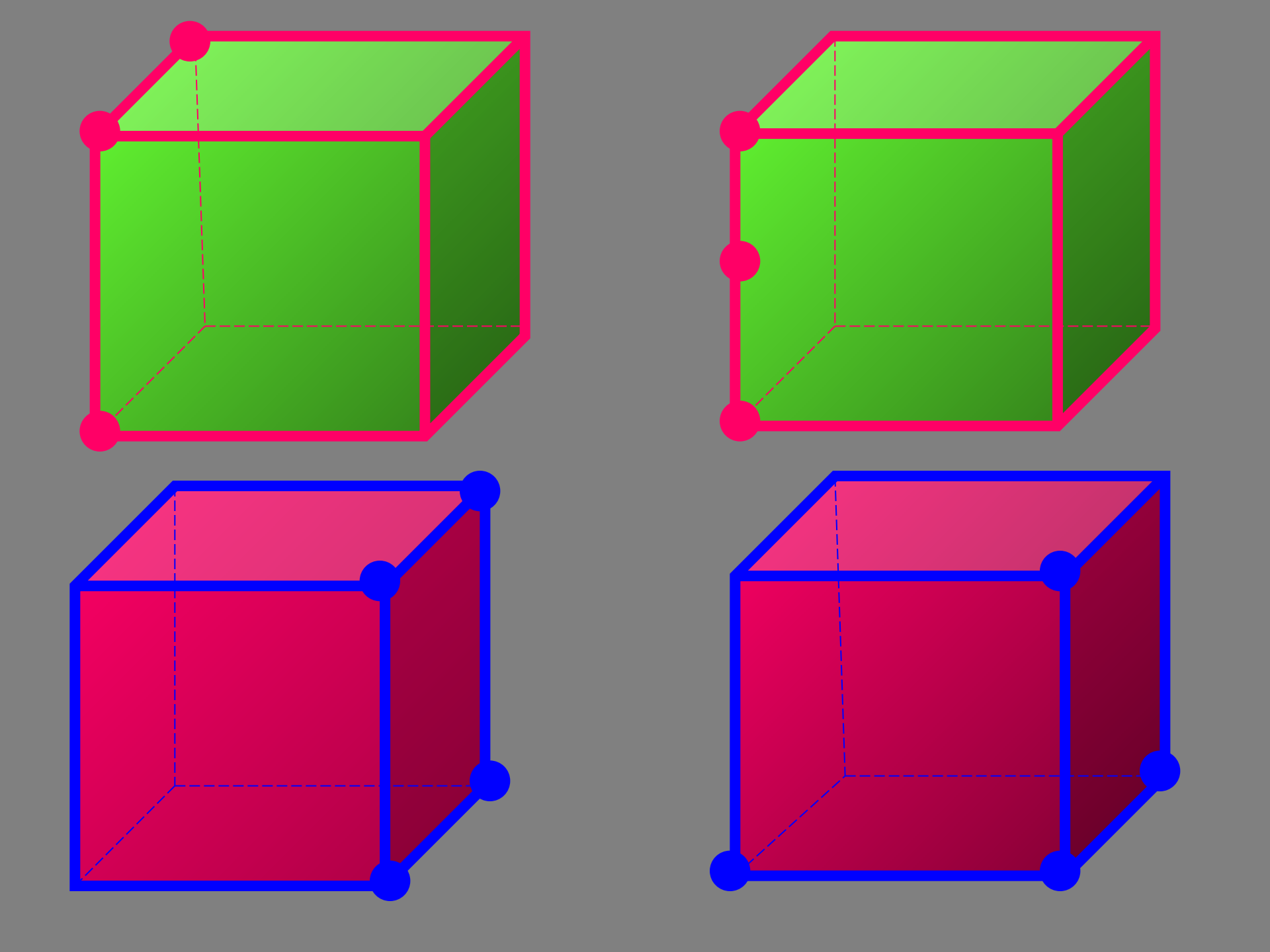

Сколько граней проходит через одну,две,три,четыре точки,выделенные на рисунке куба?

Задача. Даны две различные прямые, пересекающиеся в точке А. Докажите, что все прямые, пересекающие обе данные прямые и не проходящие через точку А, лежат в одной плоскости.

Решение.

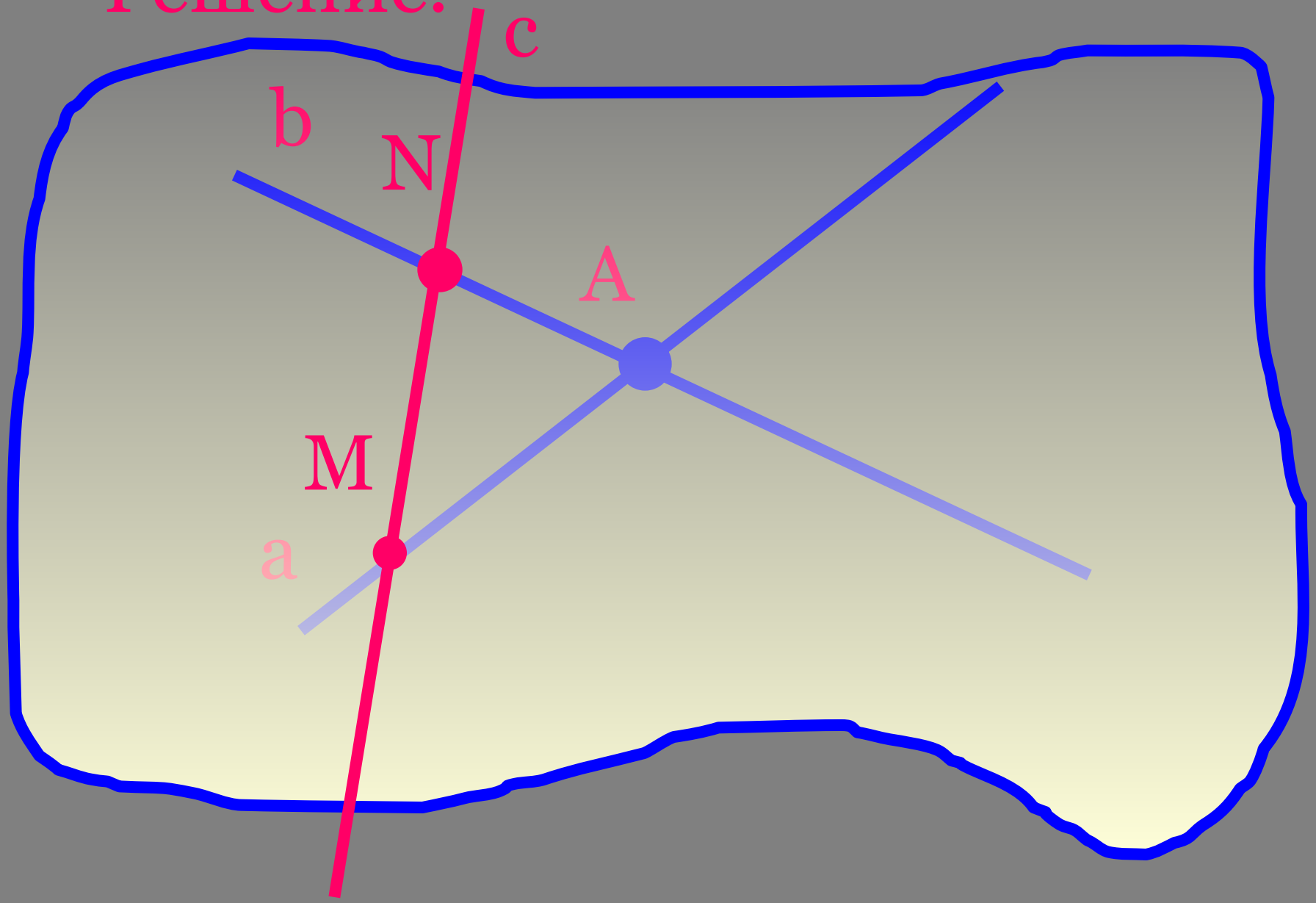

По чертежу назовите: а)линию пресечения плоскостей (ABC) и (AA_1B_1);

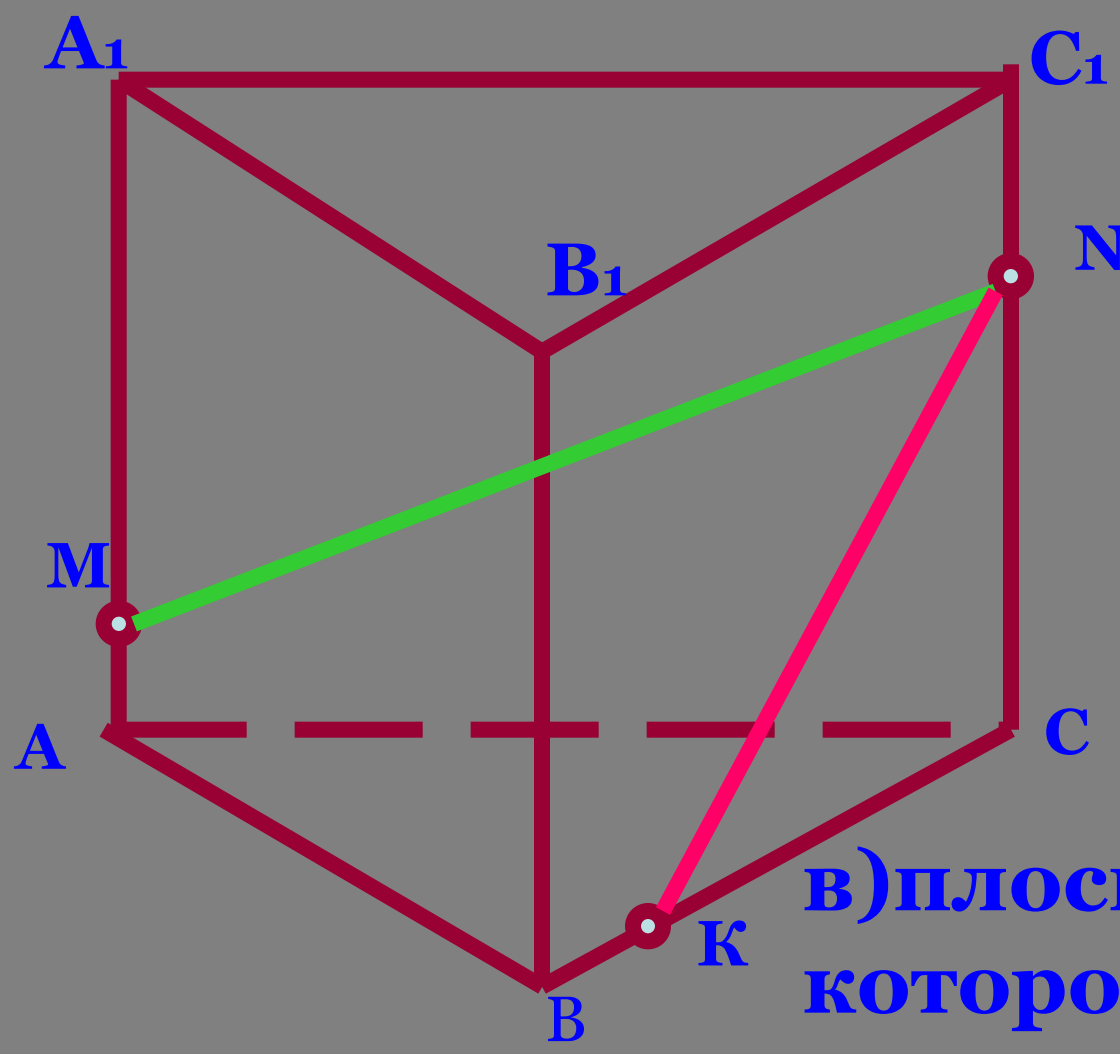

в)плоскости , которым принадлежит точка M, точкаB

в)плоскость, в которой лежит прямая MN,прямая KN.

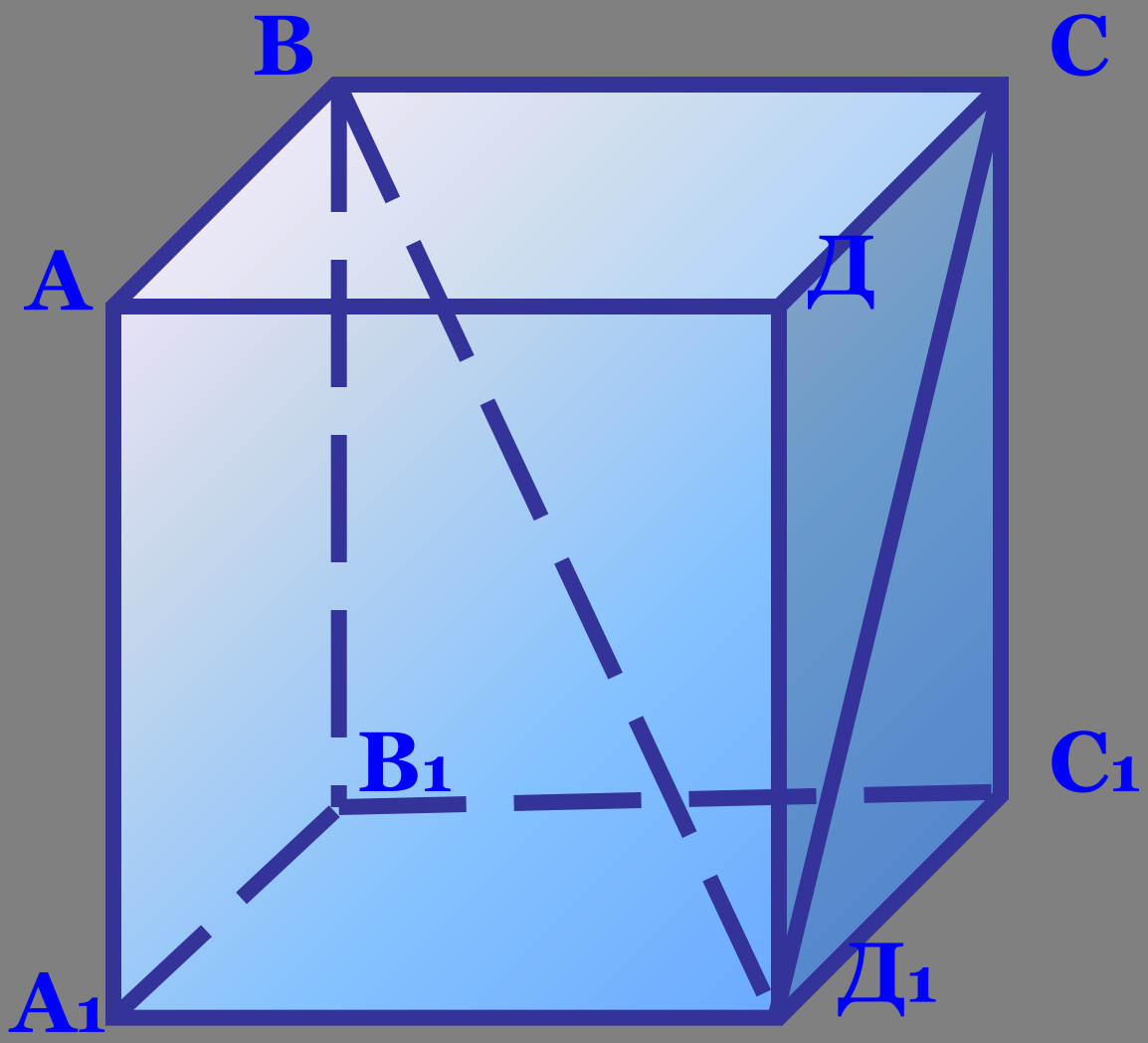

Верно ли,что плоскости (ВСД1) и (В1С1Д1)имеют одну общую точку?

Назовите линию пересечения этих плоскостей.Через какую точку она проходит?

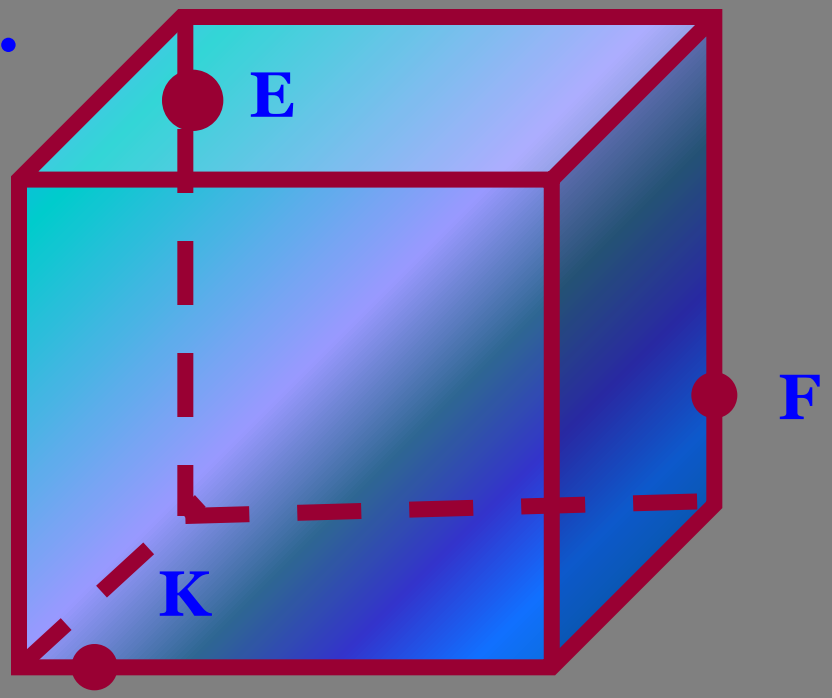

Постройте:

а)точки пересечения прямой EF с плоскостями (ABC) и ($A_1B_1C_1$);

б)линию пересечения плоскостей (EFK) и (ABC);

в)сечение многогранника плоскостью (EFK).

Урок по теме:

Аксиомы стереометрии и их простейшие следствия

План урока:

- *1.Опрос домашнего задания*
- *2.Диктант*
- *3.Решение задач*
- *4.Самостоятельная работа*
- *5.Итог урока*
- *6.Домашнее задание*

Устная работа

- *1.Что такое стереометрия?*
- *Назовите основные фигуры в пространстве.*
- *3.Сформулируйте аксиомы стереометрии C_1,C_2,C_3.*
- *4.Отметьте точку А,не принадлежащую плоскости,и точку В,принадлежащую плоскости.Как расположена прямая АВ по отношению к плоскости?*
- *а)пересекает плоскость;*
- *в)принадлежит плоскости.*

- ***5.Отметьте точки А и В,принадлежащие плоскости.Проведите прямую АВ.Как расположена прямая АВ по отношению к плоскости?***
- ***а)пересекает плоскость;***
- ***в)принадлежит плоскости.***
- ***6.Могут ли прямая и плоскость иметь только одну общую точку? (да,нет)***
- ***7.Могут ли прямая и плоскость иметь только две общие точки?(да,нет)***
- ***8.Можно ли провести плоскость через четыре произвольные точки пространства?***
- ***9.Можно ли через точку пересечения двух прямых провести третью прямую,не лежащую с ними в одной плоскости?***

- ***Верны ли следующие утверждения?***
- ***1.Если прямая пересекает две смежные стороны квадрата,то она лежит в плоскости этого квадрата.***
- ***2.Если две точки окружности лежат в одной плоскости,то и вся окружность лежит в этой плоскости.***

- 1.Сформулируйте теорему о существовании плоскости,проходящей через данную прямую и данную точку.

Через прямую и не лежащую на ней точку можно провести плоскость,и притом только одну.

2.Сформулируйте теорему о пересечении прямой с плоскостью.

Если две точки прямой принадлежат плоскости,то вся прямая принадлежит этой плоскости.

3.Сформулируйте теорему о существовании плоскости,проходящей через три данные точки.

Через три точки,не лежащие на одной прямой,можно провести плоскость,и притом только одну.

Диктант

- Теорема 1.1
- Существование плоскости,проходящей через данную прямую и данную точку
- ----------
- Теорема 1.2
- Пересечение прямой с плоскостью
- ----------
- Теорема 1.3
- Существование плоскости,проходящей через три данные точки

Самостоятельная работа

№1.В пространстве даны три точки А,В,С такие,что АВ=14см,ВС=16см, АС=18см.Найдите площадь треугольника АВС.

№2.Четыре точки не лежат в одной плоскости.Могут ли какие-нибудь три из них лежать на одной прямой? Ответ объясните.

- **№1.В пространстве даны три точкиМ,К,В такие,что МК=13см, МВ=14см,КВ=15см. Найдите площадь треугольника МКВ.**
- **№2.Докажите,что если прямые АВ и СД не лежат в одной плоскости,то и прямые АС и ВД не лежат в одной плоскости.**

Домашнее задание:

- п. 1-4
- п.5.6 изучить самостоятельно
- № 5,8.

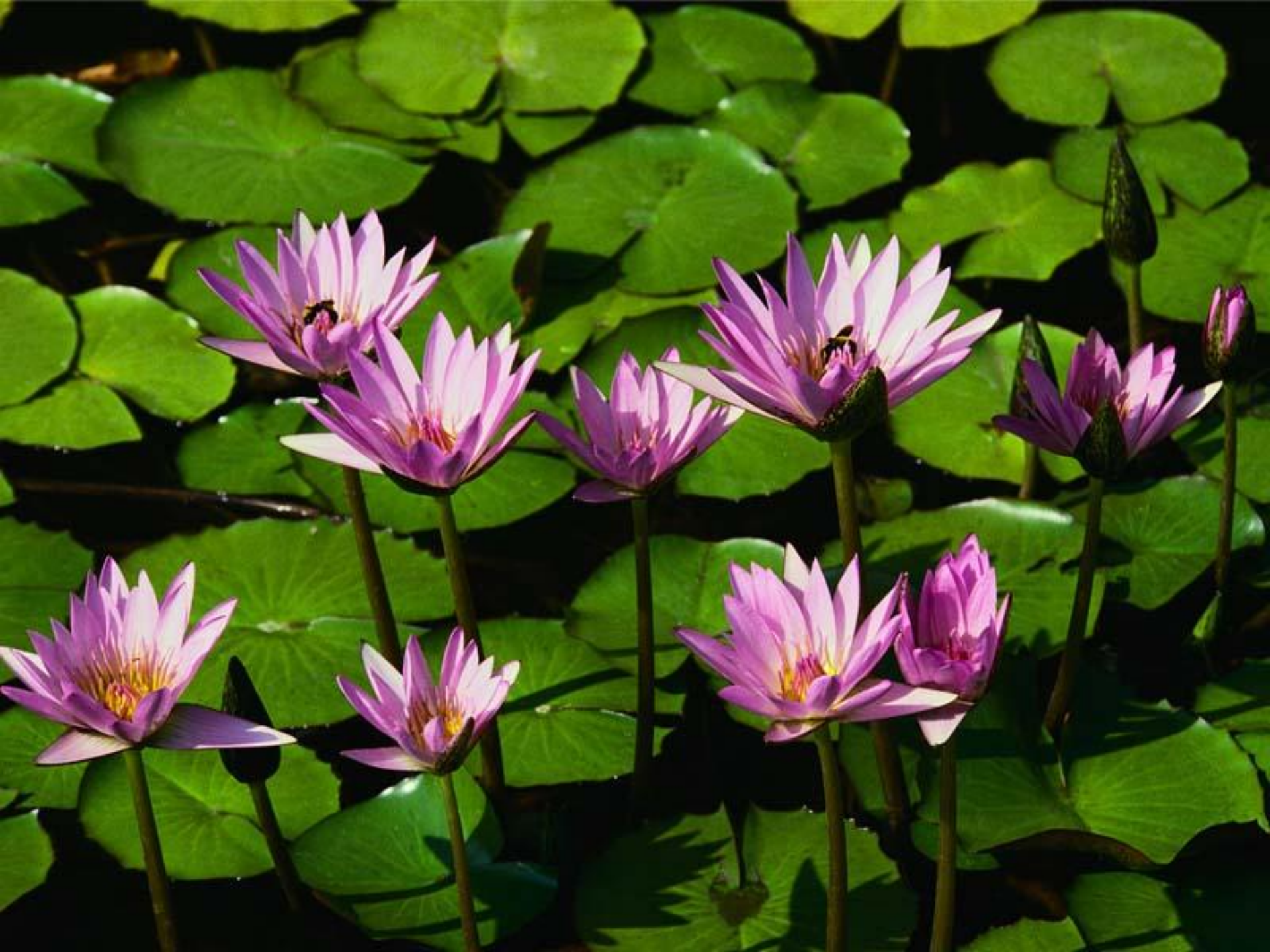