# Геометрические фигуры

урок математики в 5 классе

учитель: Фирсова
Светлана Владимировна

15.02.06 г.

## Классная работа.

## Геометрические фигуры.

Река – ка +монета – ета + т = ?

# ремонт

# Определи расстояние между объектами.

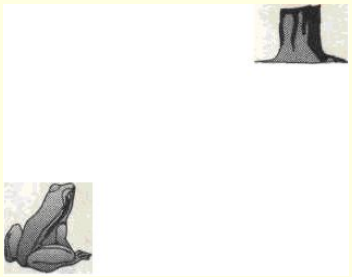

От лягушки до пенька

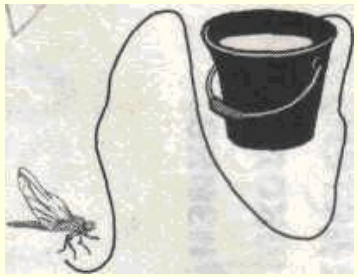

Стрекозой и ведром

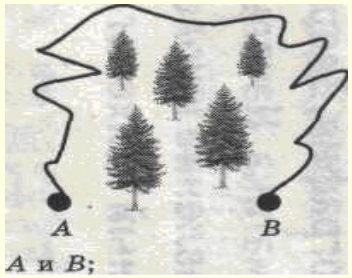


А и В

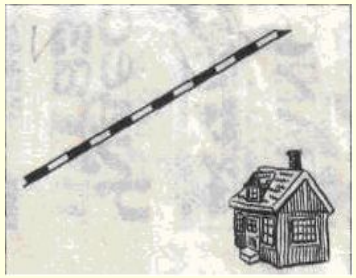

Сторожкой и железной дорогой

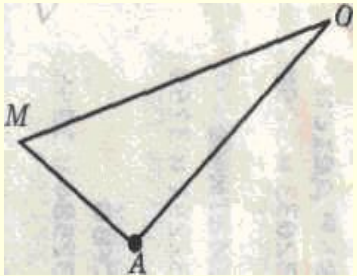


Точкой А и стороной МО

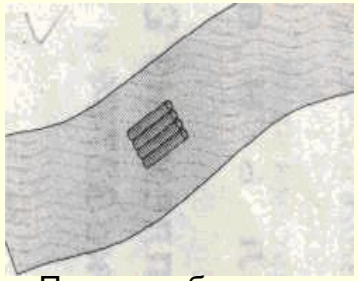

Плотом и берегом

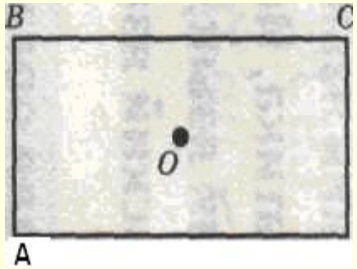


Точкой О и стороной АВ

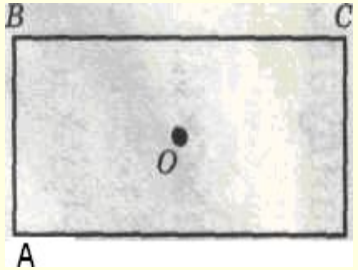


Точкой О и вершиной С

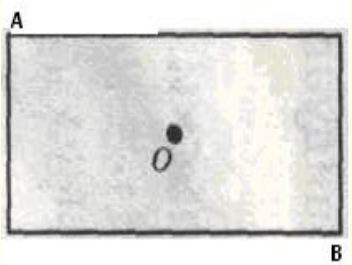


Вершинами А и В

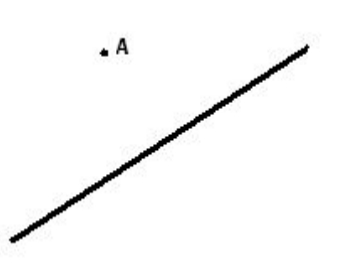


Точкой А и прямой

# Проверь себя!

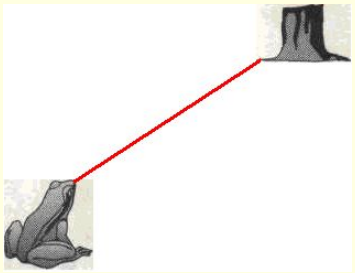

Лягушкой и пеньком

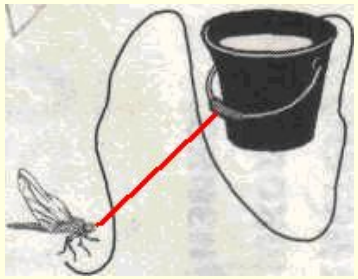

Стрекозозой и ведром

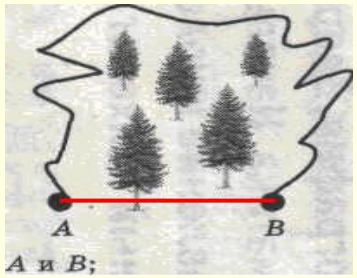


А и В

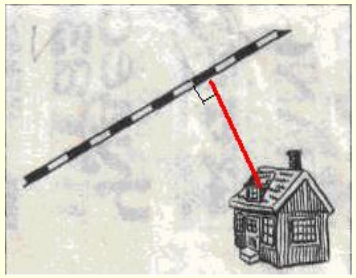

Сторожкой и железной дорогой

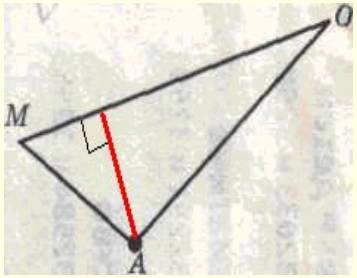


Точкой А и стороной МО

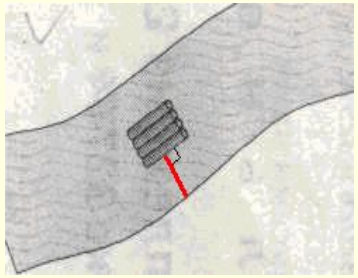

Плотом и берегом реки

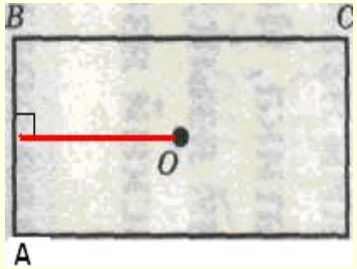


Точкой О и стороной АВ

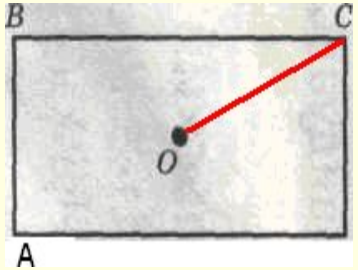


Точкой О и вершиной С

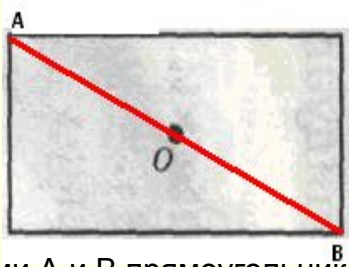


Вершинами А и В прямоугольника

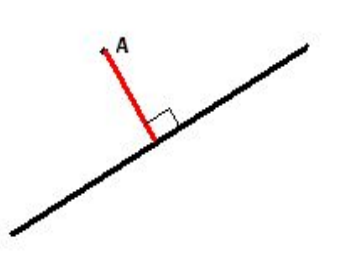


От точки А до прямой

# Закончи ряд:

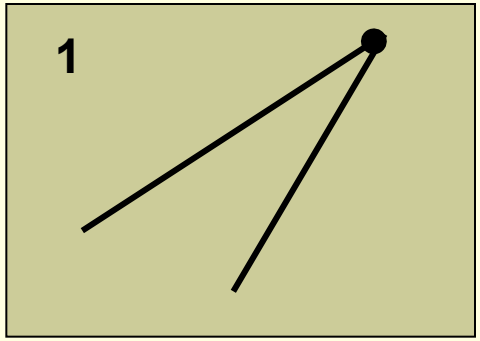


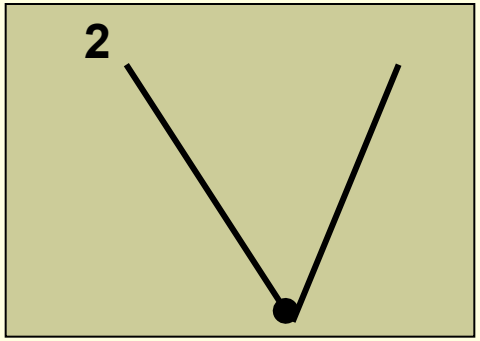


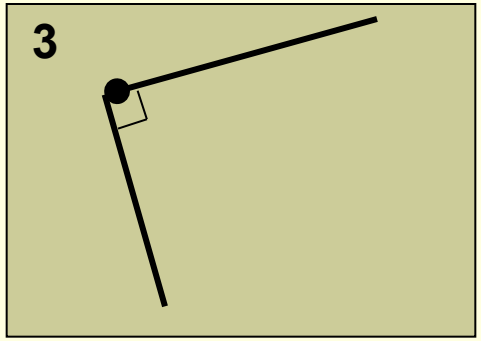


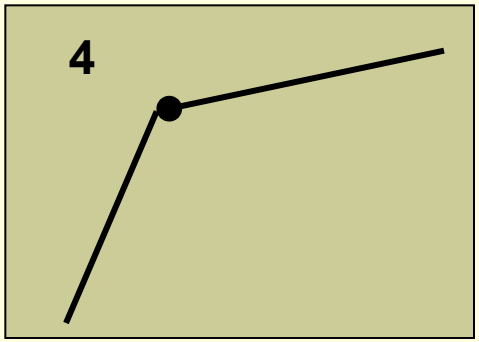


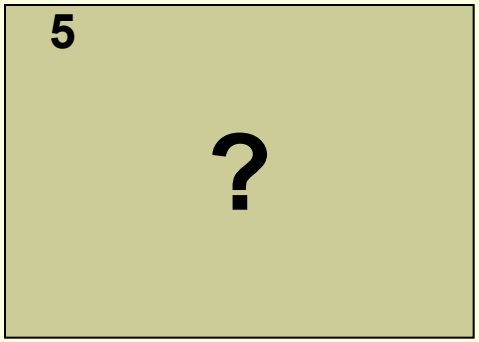

# Проверь себя!

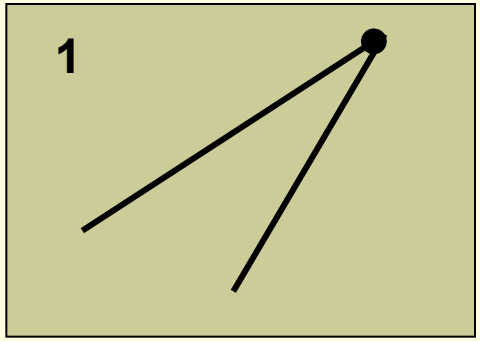


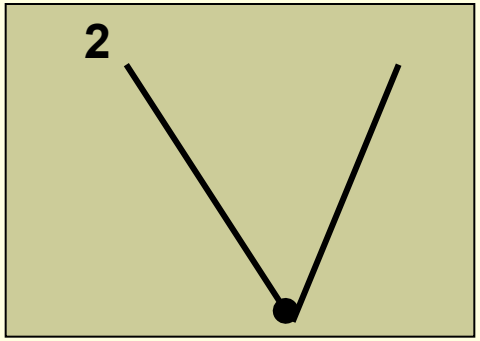


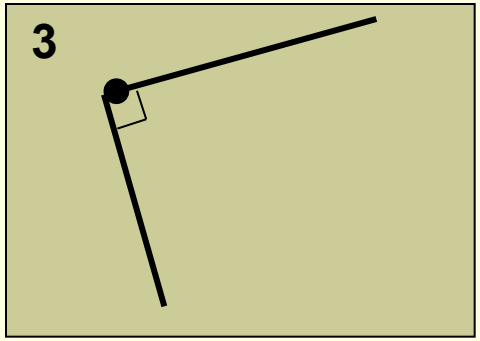


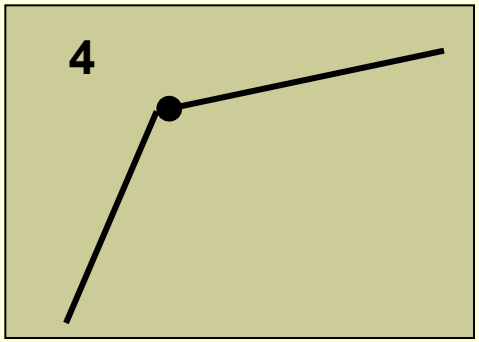


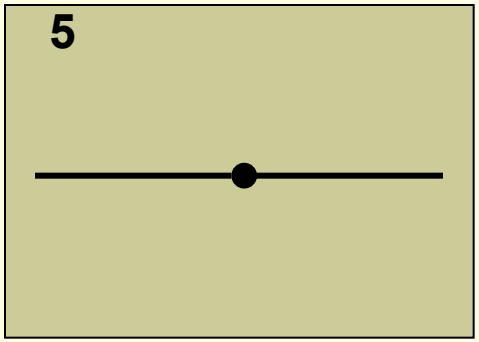

# Треугольники.

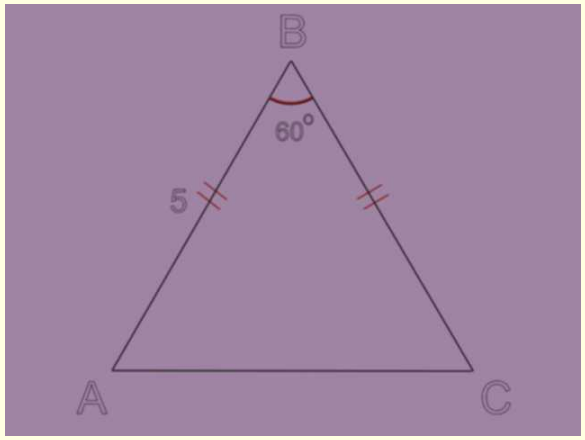


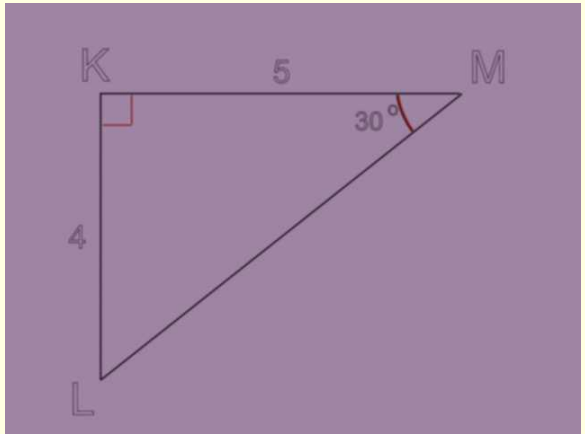


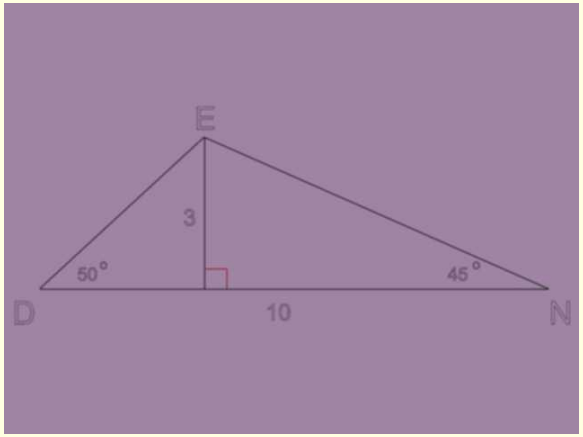

# Побели комнату.

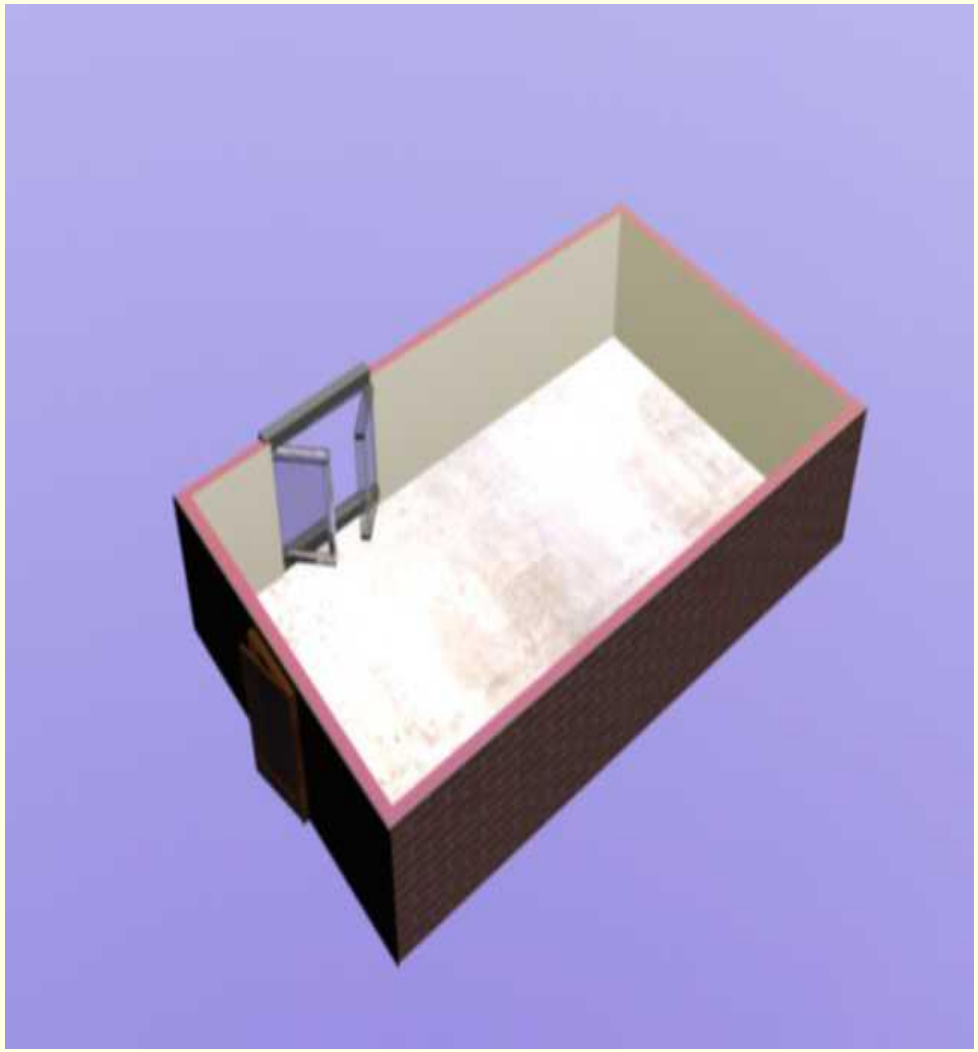

$S = a * b$

$S = 50$ м$^2$

$m = 10$ кг

$C = 750$ руб.

# Застели паркет.

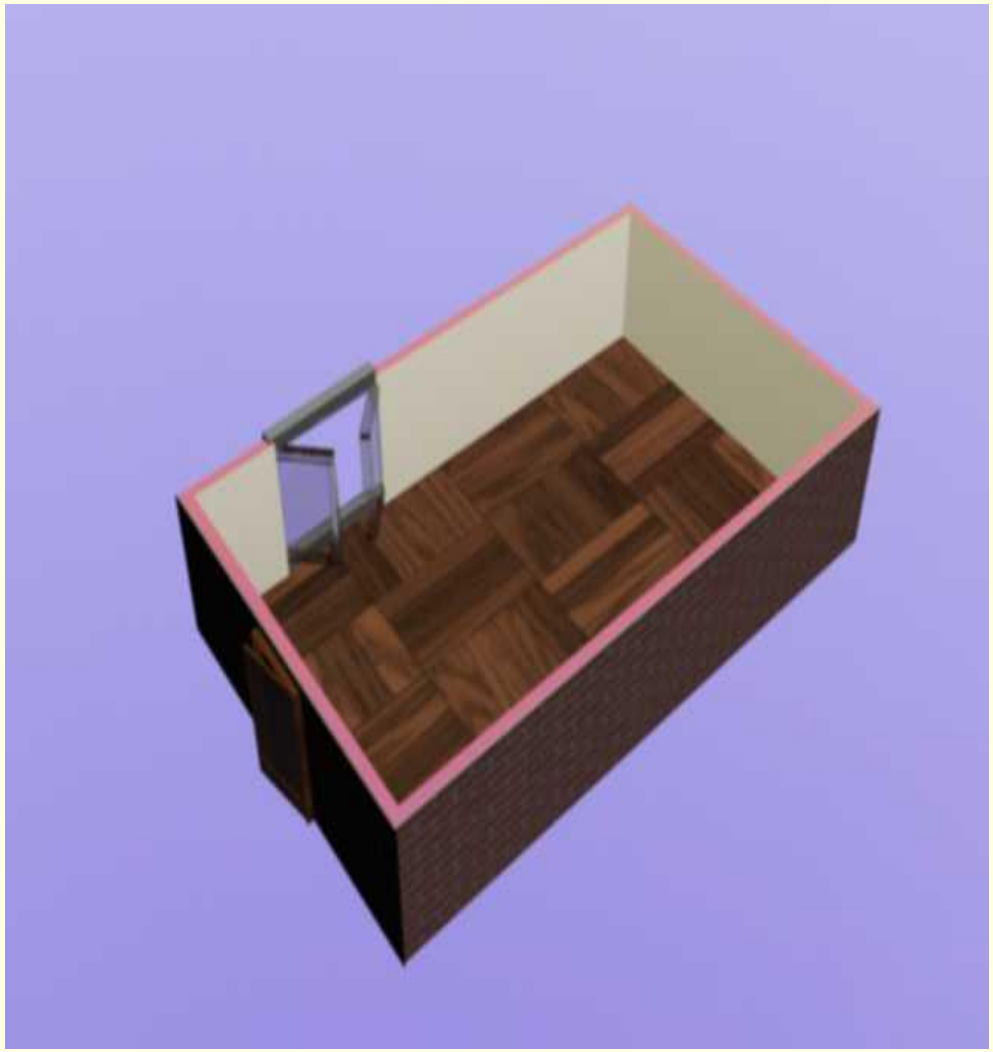

$S = (a * b) : 2$

$S = 20\ м^2 = 200\ 000\ см^2$

$S_{\Delta} = 400\ см^2$

n = 500 дощечек

C = 12 500 руб.

# Покрась крышу.

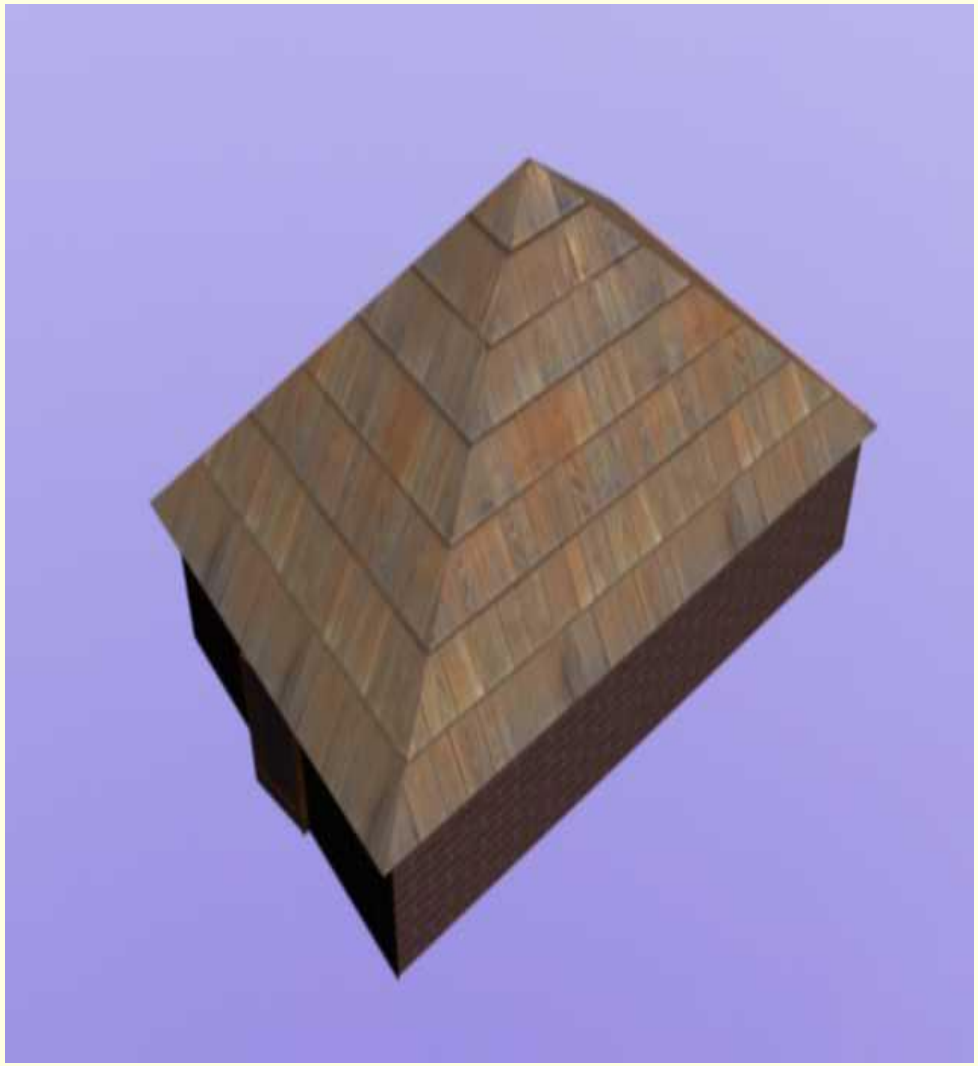

S = h * a : 2

S = 120 м²

m = 36 000г = 36 кг

C = 2 340 руб

# Закончи смету.

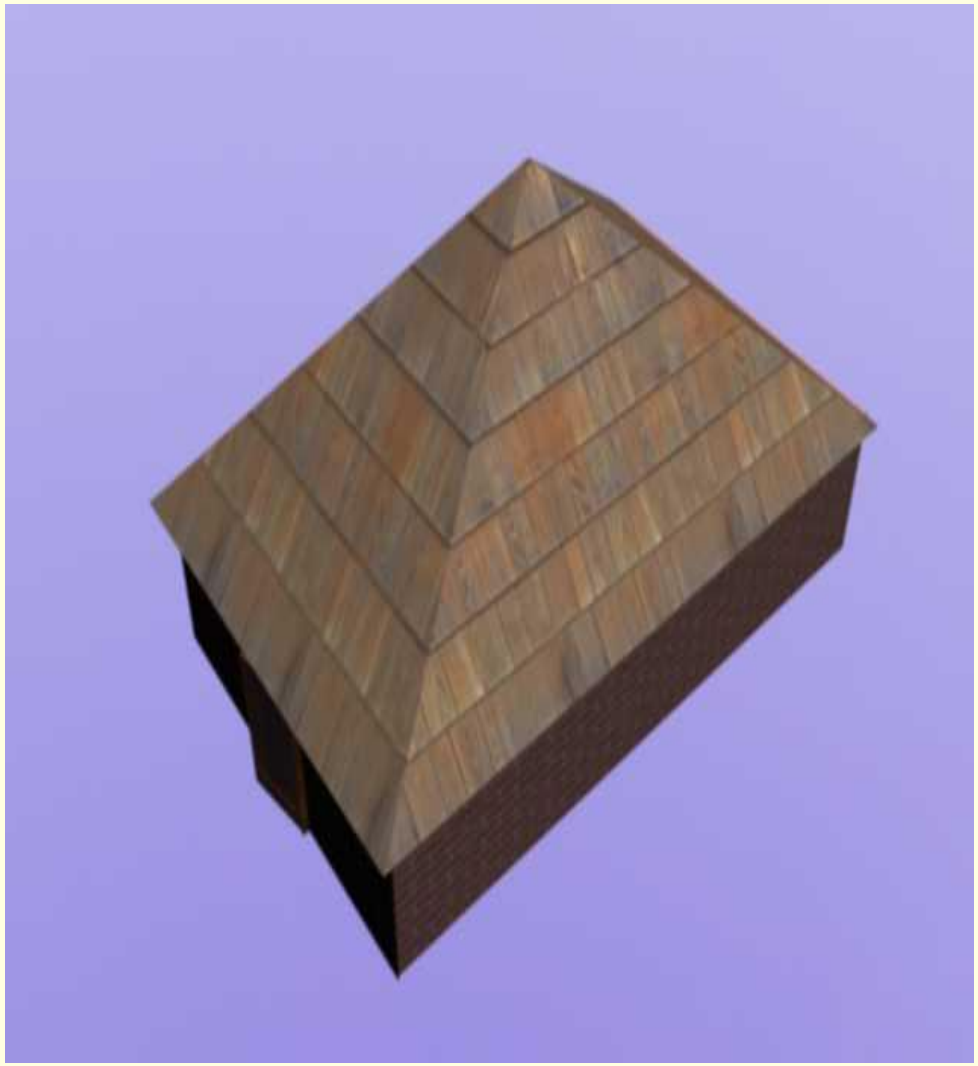

С = 15 590 руб.