Геометрические фигуры

урок математики в 5 классе

учитель: Фирсова
Светлана Владимировна

15.02.06 г.

Классная работа.

Геометрические фигуры.

Река – ка +монета – ета + т = ?

ремонт

Определи расстояние между объектами.

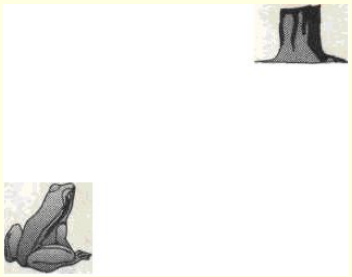

От лягушки до пенька

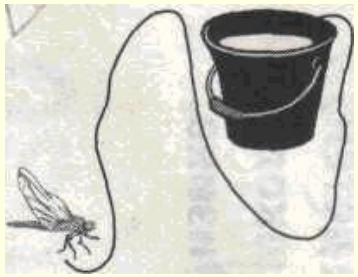

Стрекозой и ведром

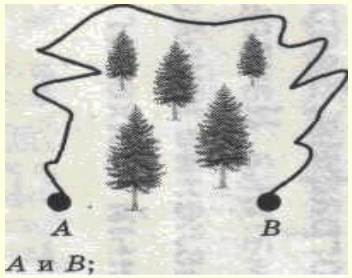

А и В

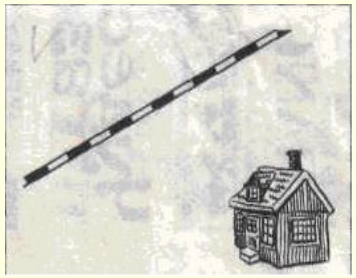

Сторожкой и железной дорогой

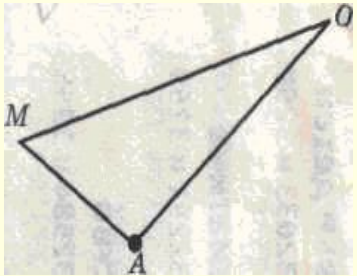

Точкой А и стороной МО

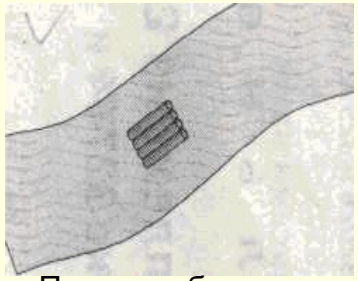

Плотом и берегом

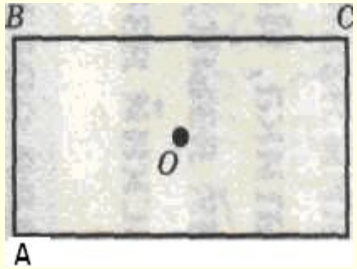

Точкой О и стороной АВ

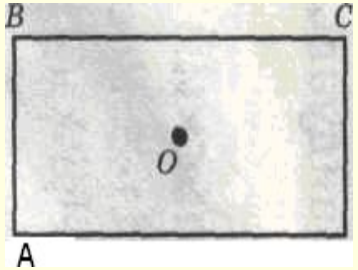

Точкой О и вершиной С

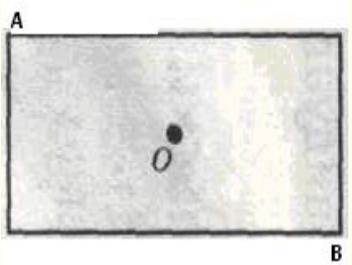

Вершинами А и В

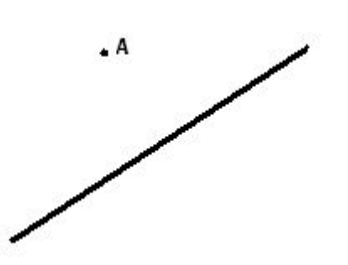

Точкой А и прямой

Проверь себя!

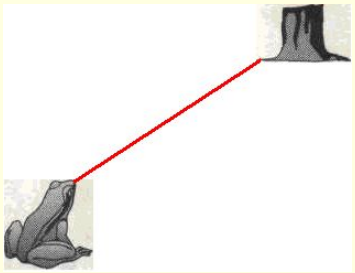

Лягушкой и пеньком

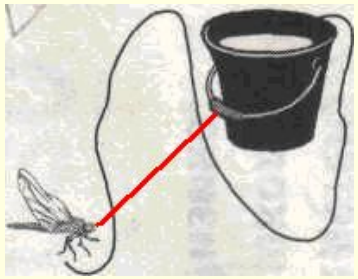

Стрекозозой и ведром

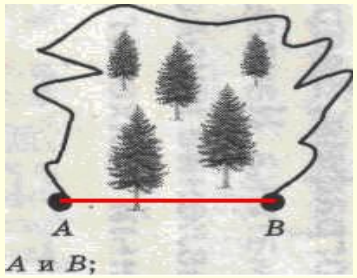

А и В

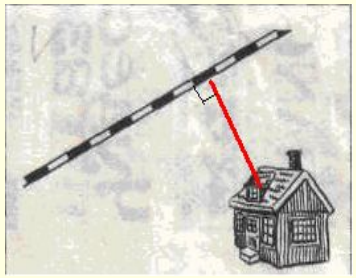

Сторожкой и железной дорогой

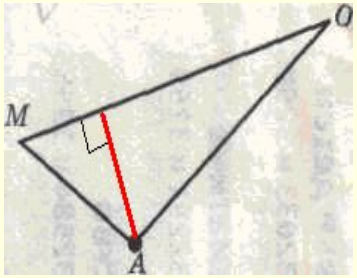

Точкой А и стороной МО

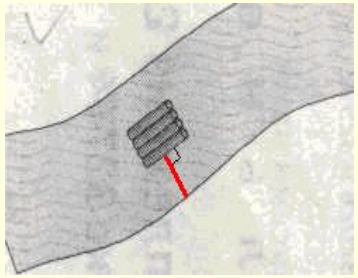

Плотом и берегом реки

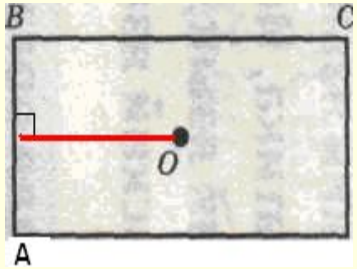

Точкой О и стороной АВ

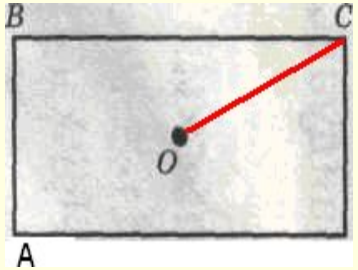

Точкой О и вершиной С

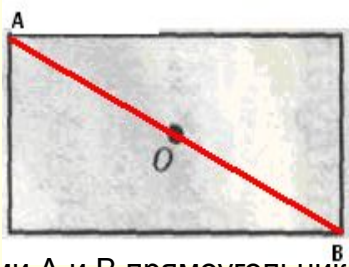

Вершинами А и В прямоугольника

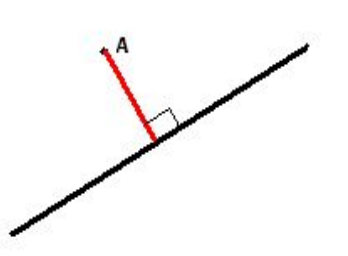

От точки А до прямой

Закончи ряд:

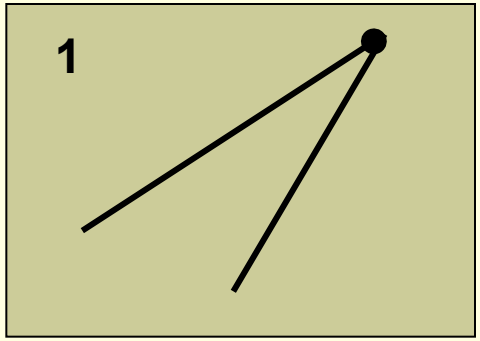

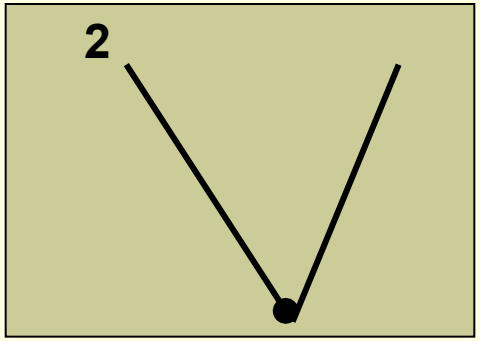

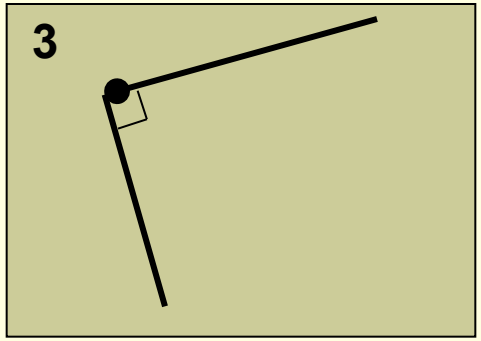

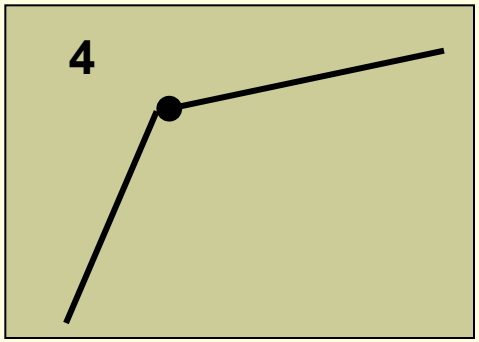

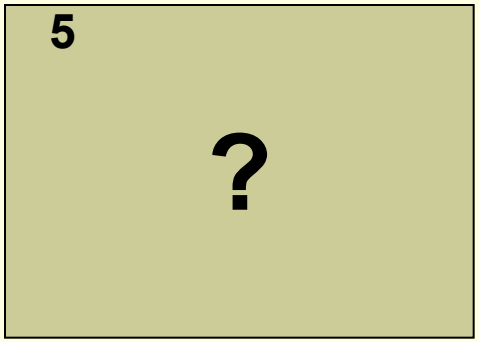

Проверь себя!

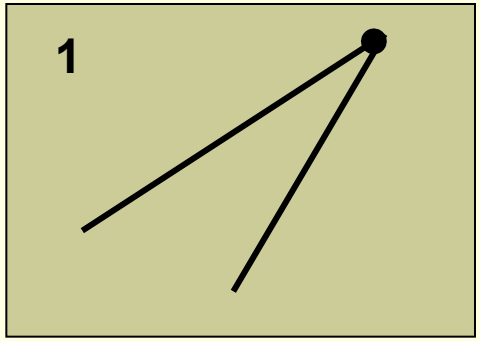

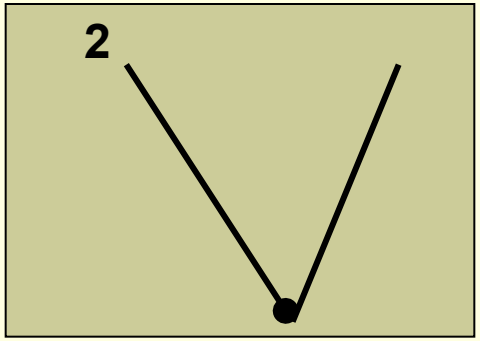

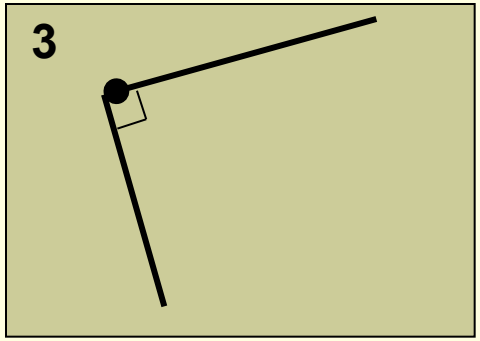

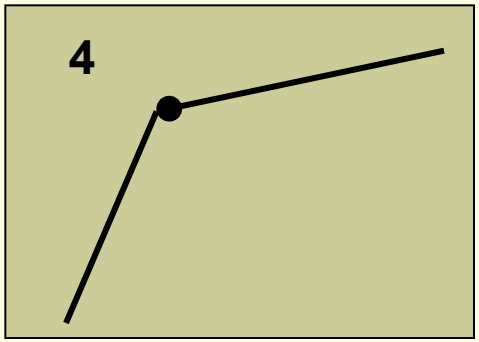

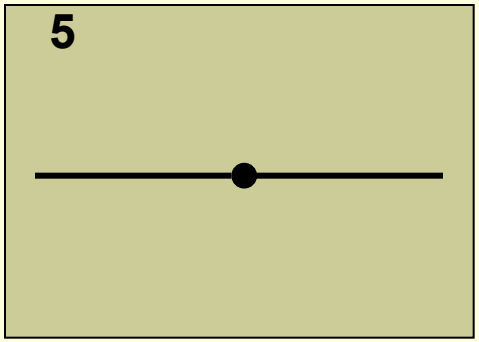

Треугольники.

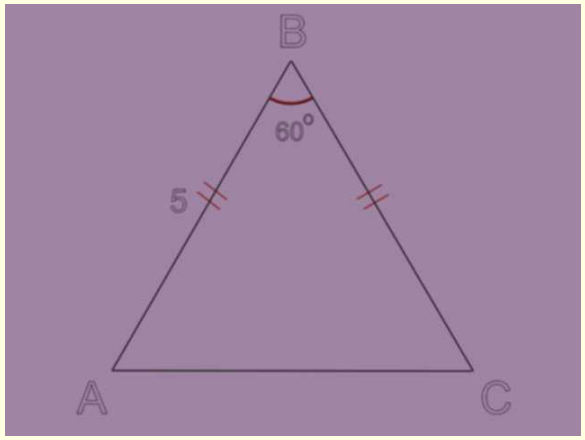

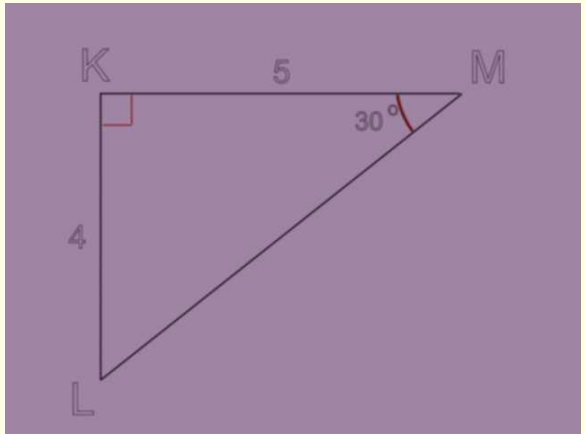

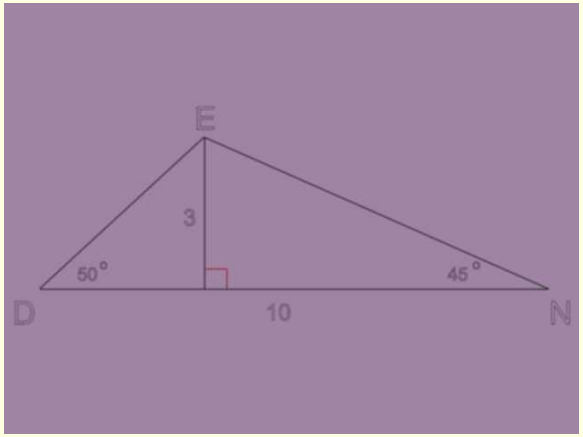

Побели комнату.

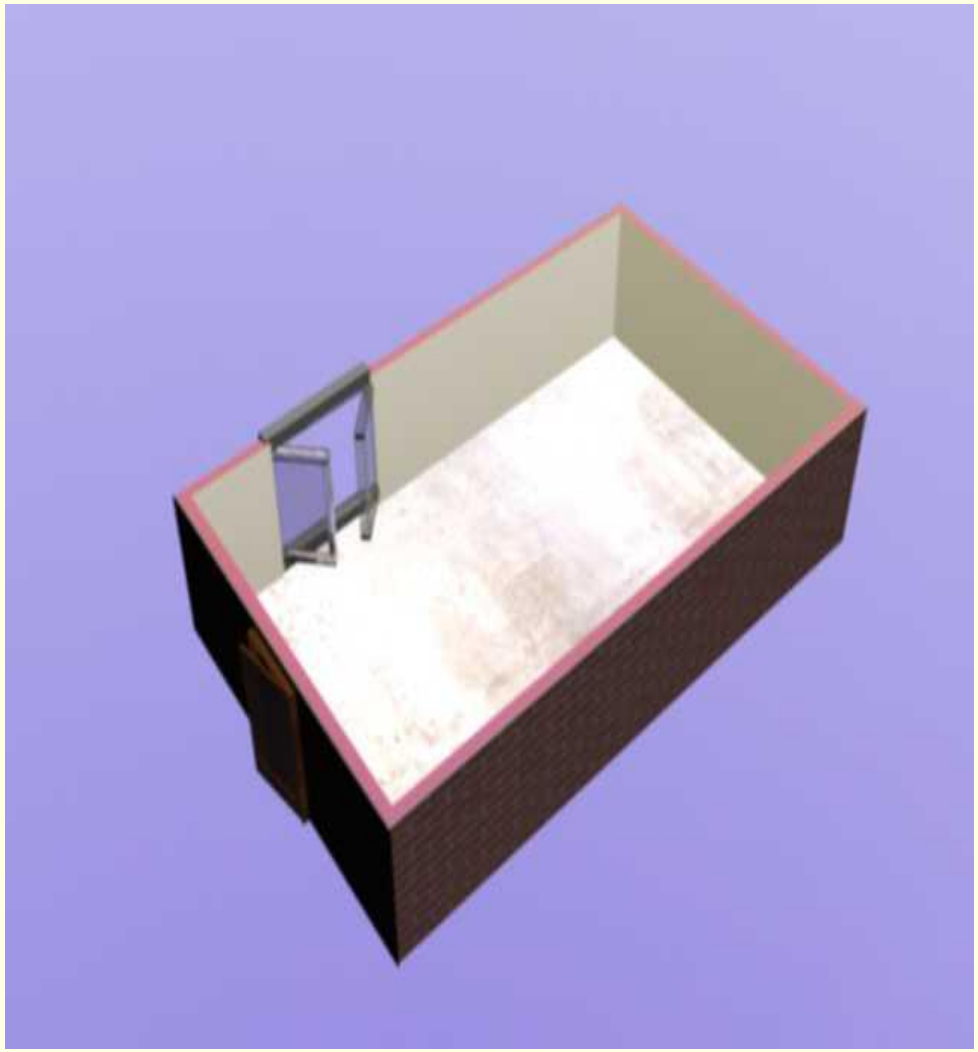

$S = a * b$

$S = 50$ м^2

$m = 10$ кг

$C = 750$ руб.

Застели паркет.

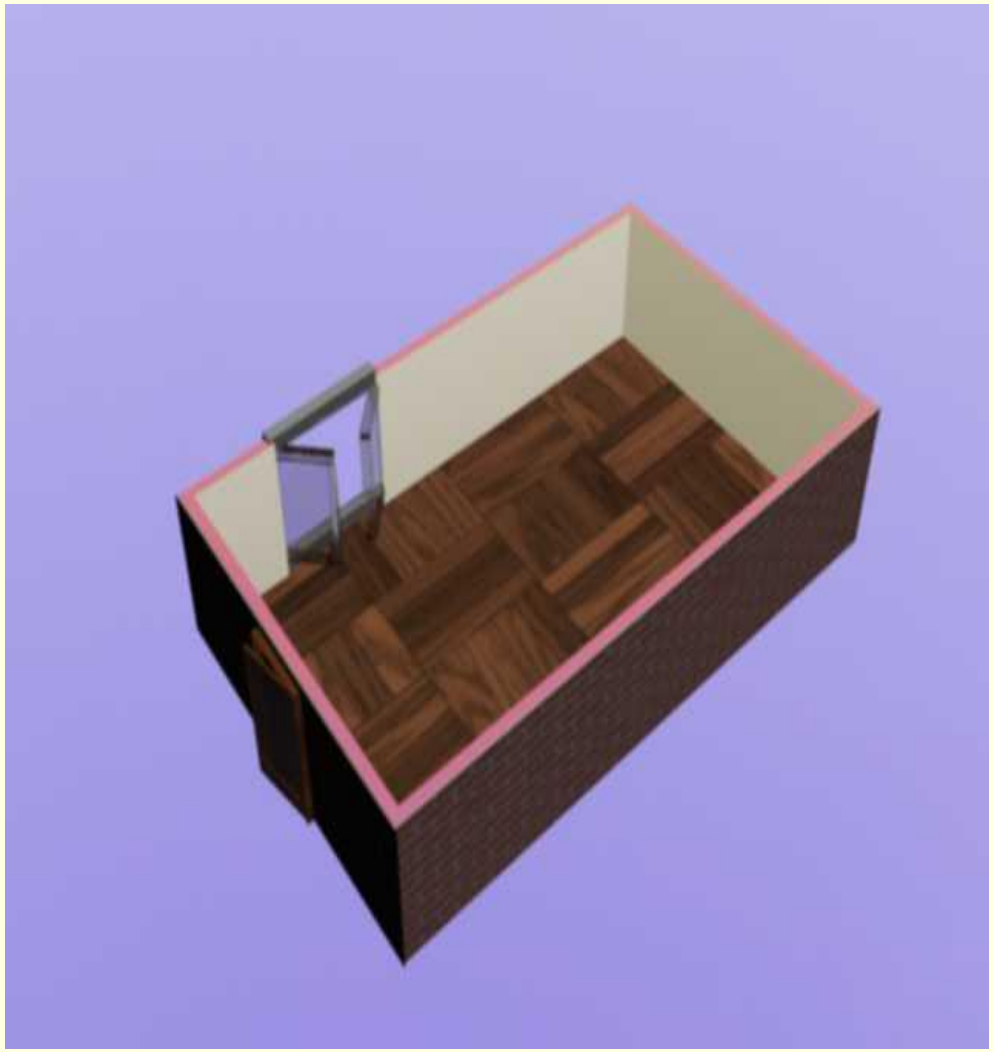

$S = (a * b) : 2$

$S = 20\ м^2 = 200\ 000\ см^2$

$S_{\Delta} = 400\ см^2$

n = 500 дощечек

C = 12 500 руб.

Покрась крышу.

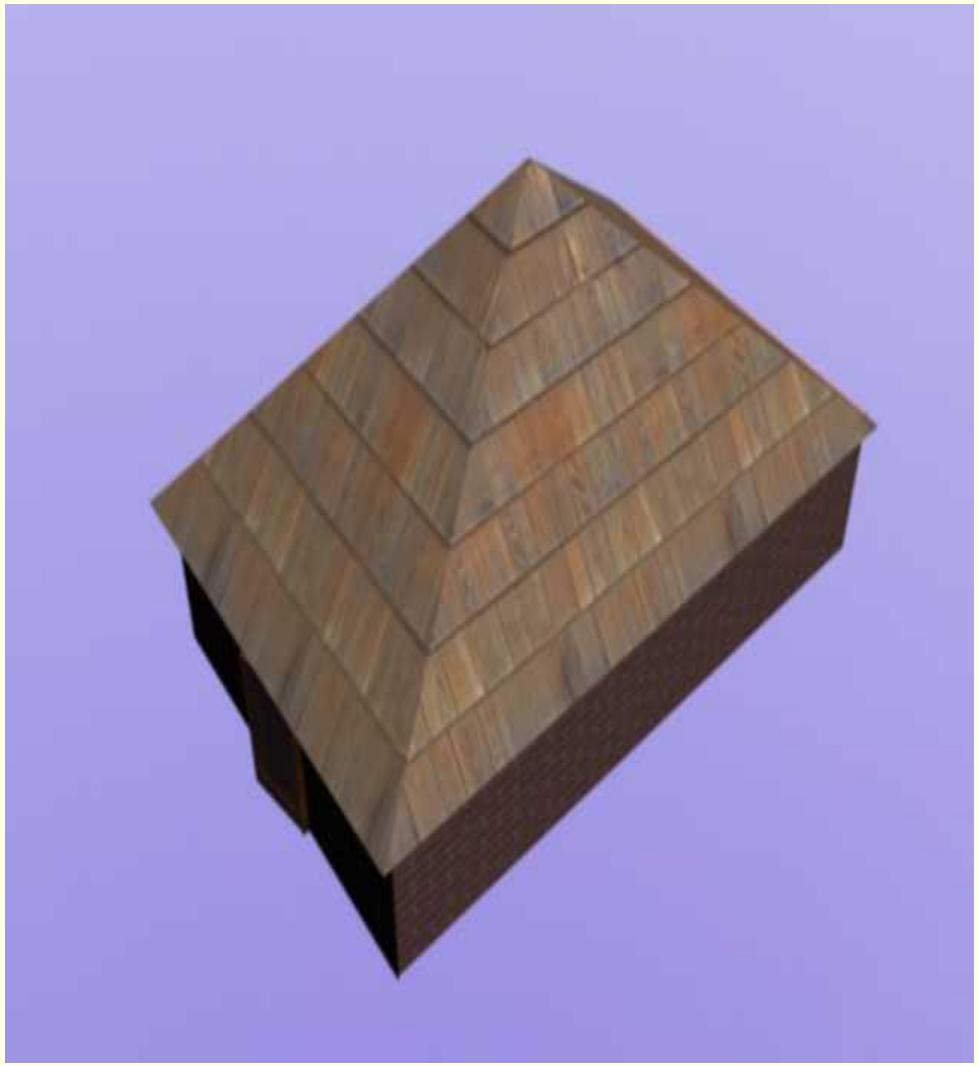

S = h * a : 2

S = 120 м²

m = 36 000г = 36 кг

C = 2 340 руб

Закончи смету.

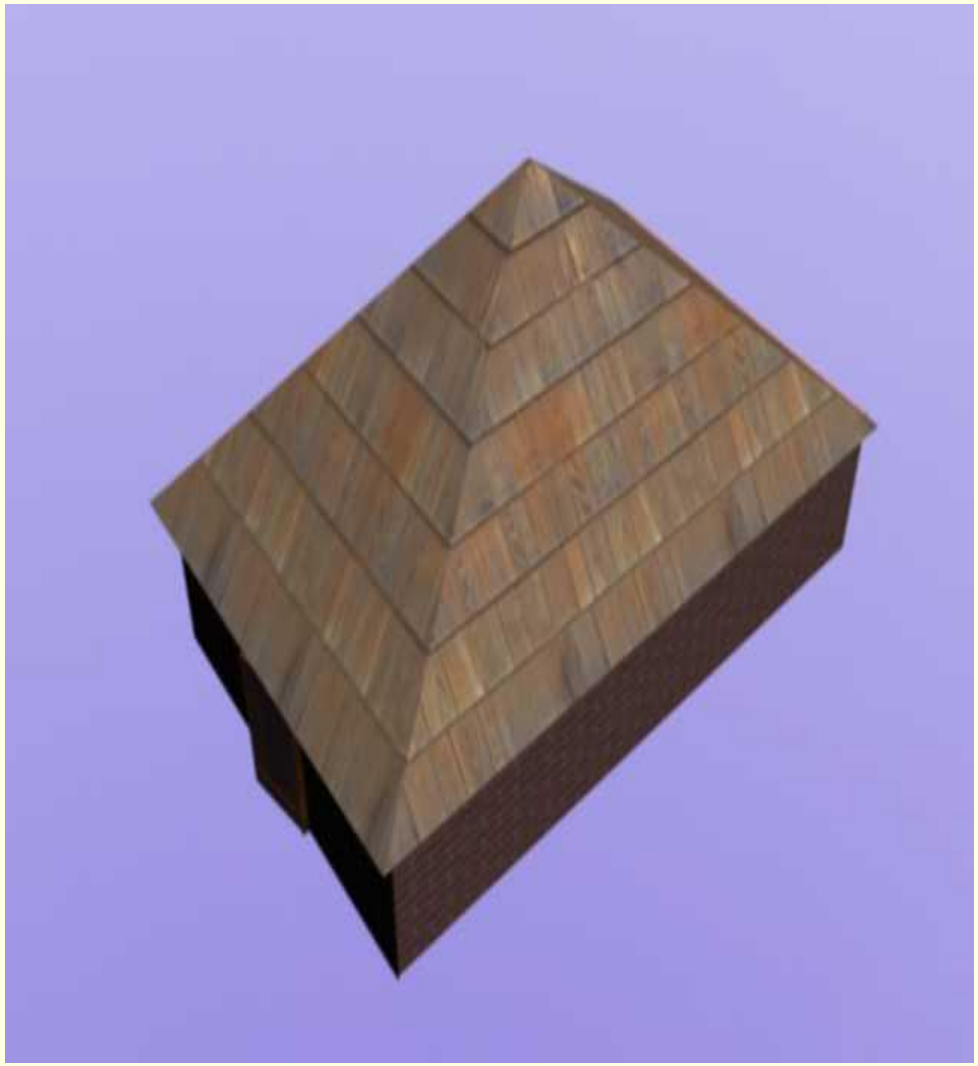

С = 15 590 руб.