Выполнила:

Жубанова Диана
ученица 7 класса
Карасаевской СОШ

- <u>Цель исследования:</u>
- Изучить круги Эйлера
- Научиться применять данный способ для решения задач
- Составлять задачи практического содержания.
- <u>Задачи исследования:</u>
- Познакомиться с кругами Эйлера, кругами (диаграммами) Эйлера – Венна.
- Составлять и решать задачи с меняющимися данными условиями.
- Проанализировать, как изменяется решение задачи при изменении части условия.

Немного об истории

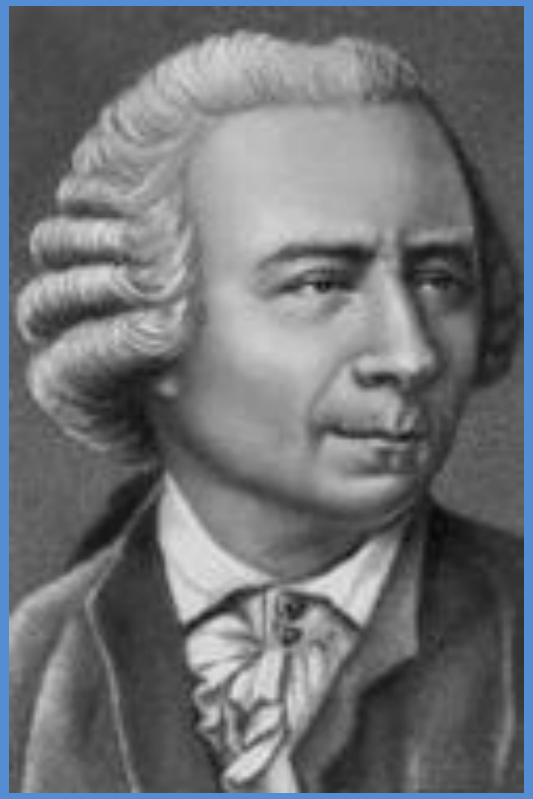

Леонард Эйлер, крупнейший математик XVIII века, родился в Швейцарии. В 1727г. по приглашению Петербургской академии наук он приехал в Россию. Эйлер попал в круг выдающихся математиков, получил большие возможности для создания и издания своих трудов. Он работал с увлечением и вскоре стал, по единодушному признанию современников, первым математиком мира.

Немного об истории

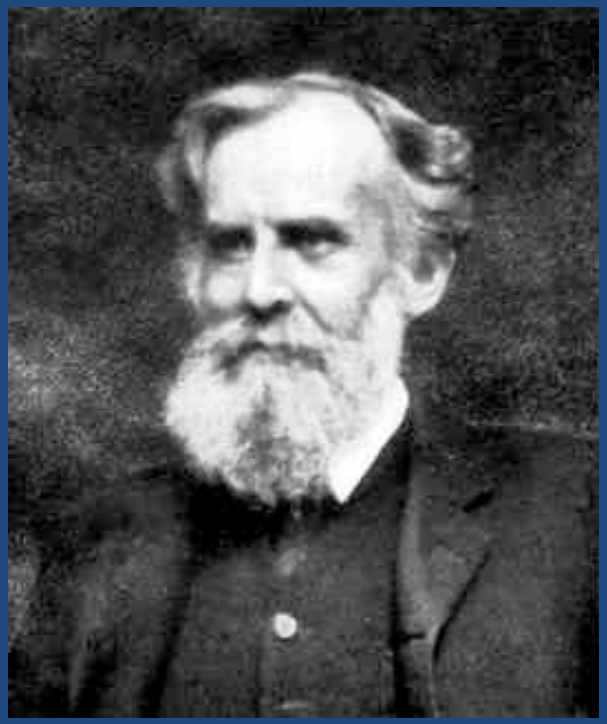

Но наибольшего расцвета графические методы достигли в сочинениях английского логика Джона Венна (1843 – 1923). С наибольшей полнотой этот метод изложен им в книге «Символическая логика», изданной в Лондоне в 1881 году. В честь Венна вместо кругов Эйлера соответствующие рисунки называют иногда диаграммами Венна; в некоторых книгах их называют также диаграммами (или кругами) Эйлера – Венна.

Применение простейших случаев кругов Эйлера - Венна

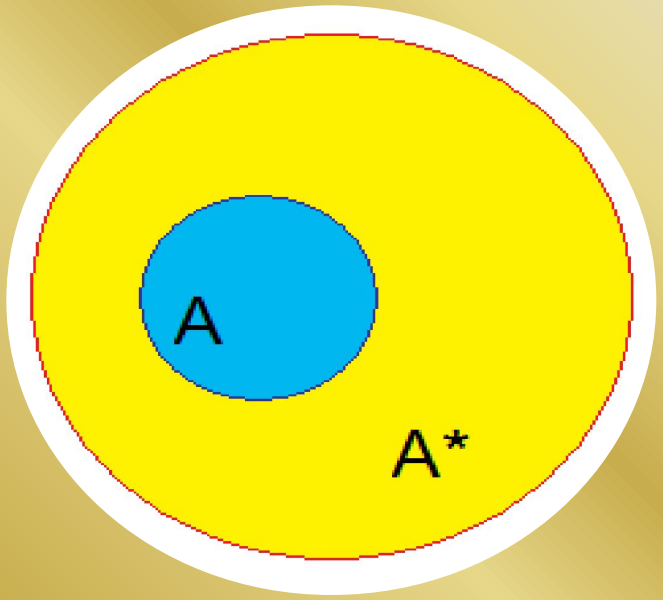

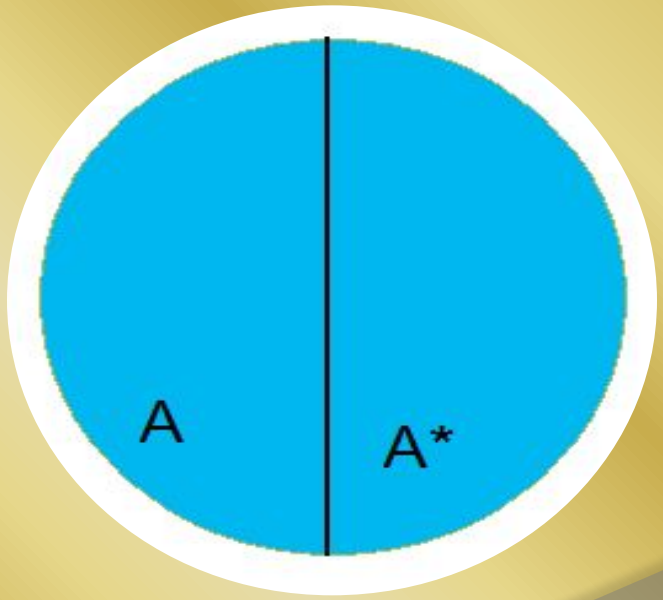

Применение простейших случаев кругов Эйлера - Венна

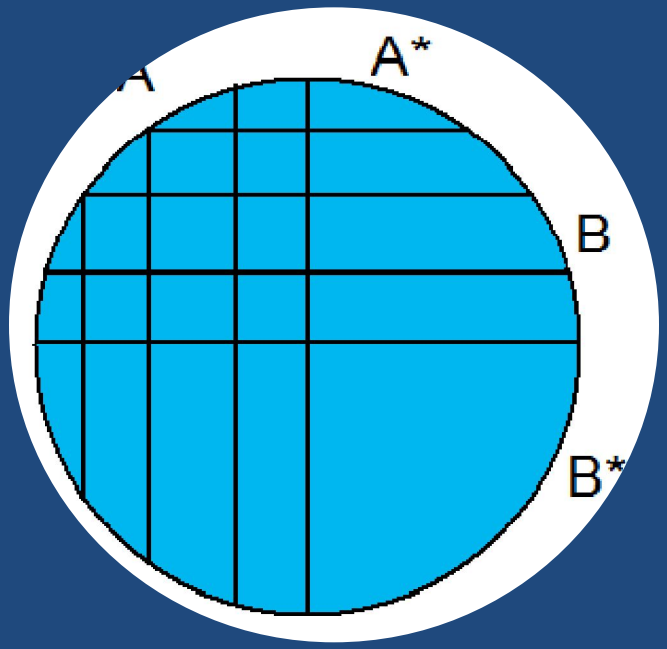

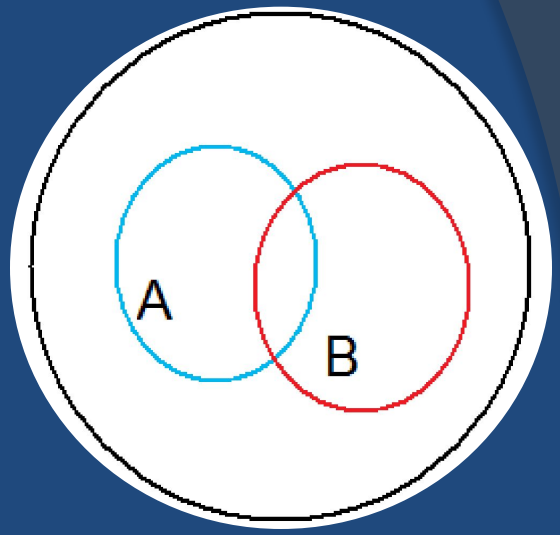

Применение простейших случаев кругов Эйлера - Венна

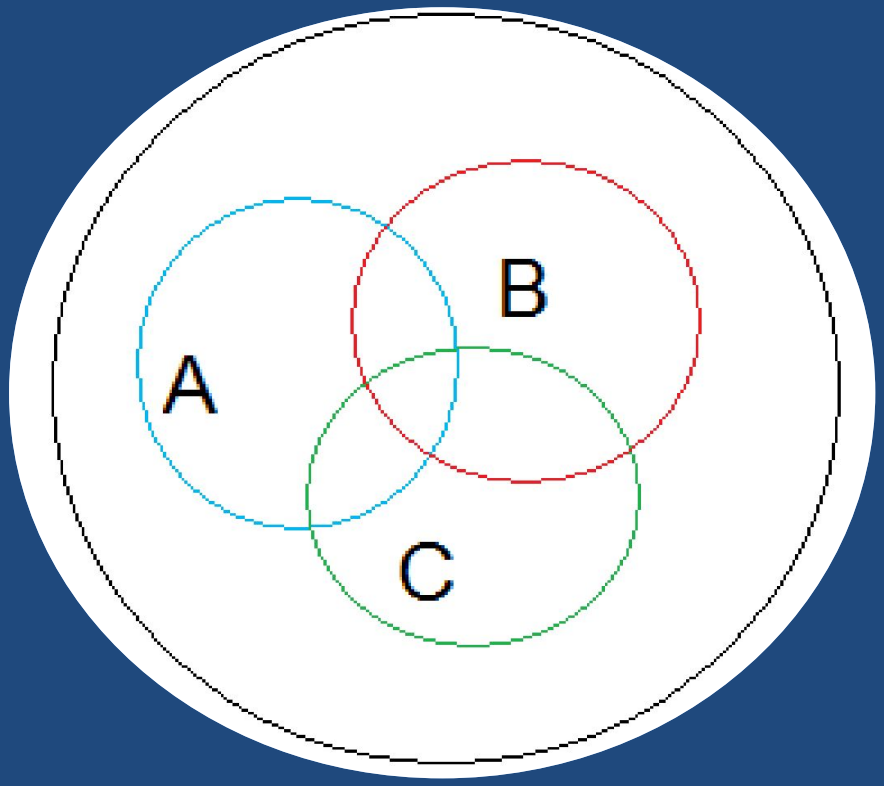

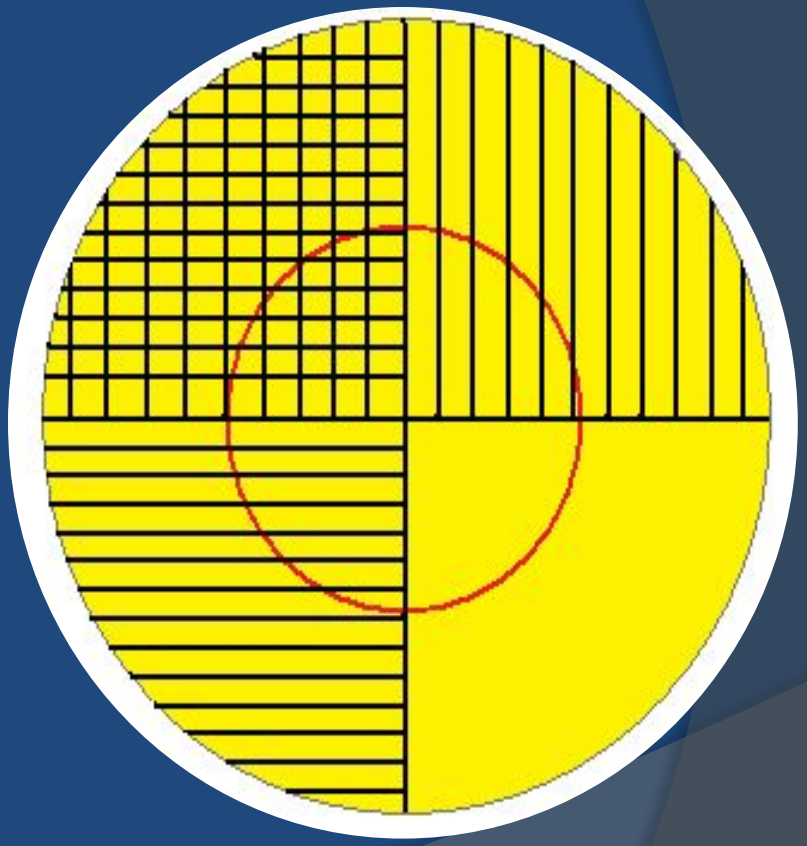

Задачи, решаемые с помощью кругов Эйлера - Венна

Задача

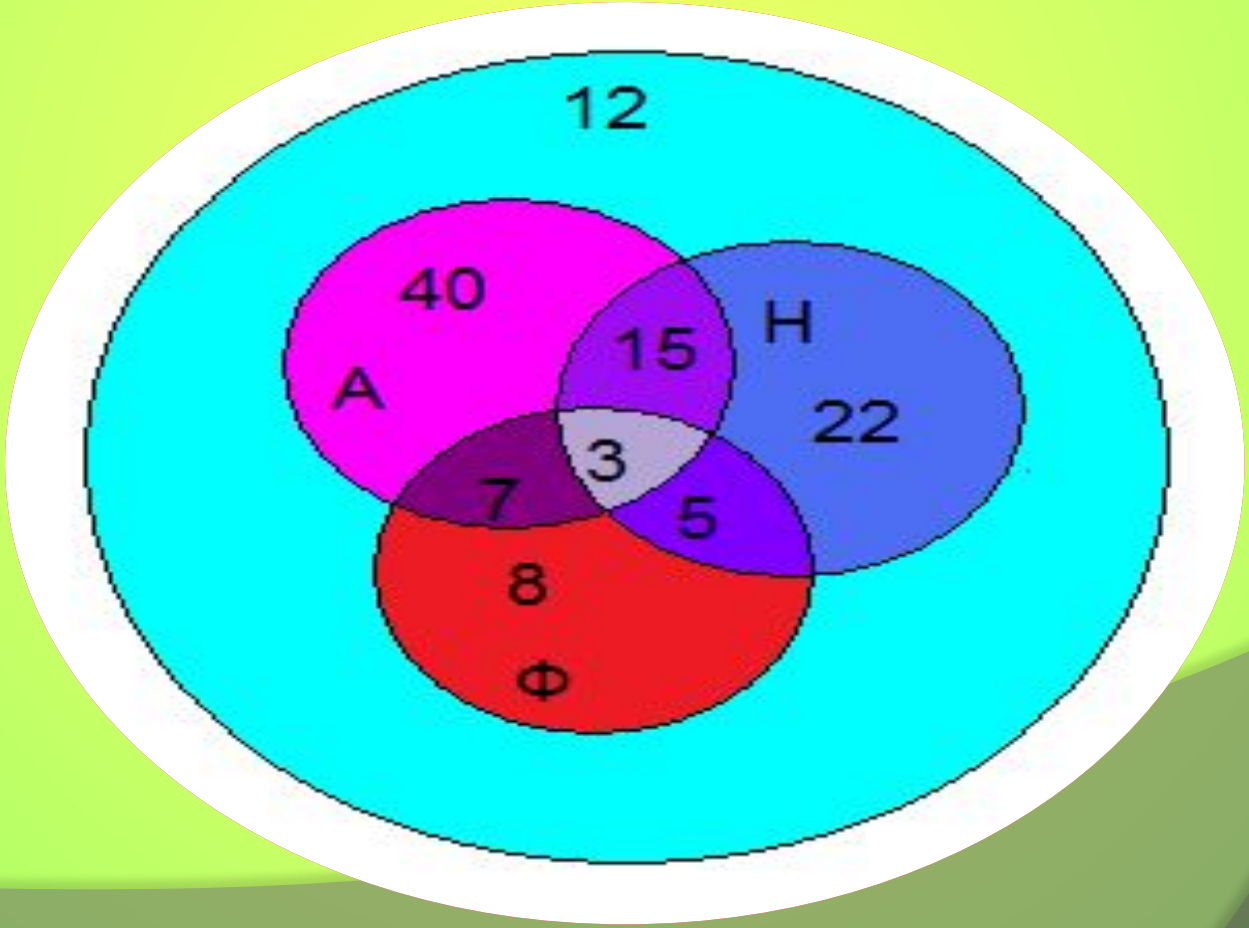

Задачи, решаемые с помощью кругов Эйлера - Венна

Задача №2.

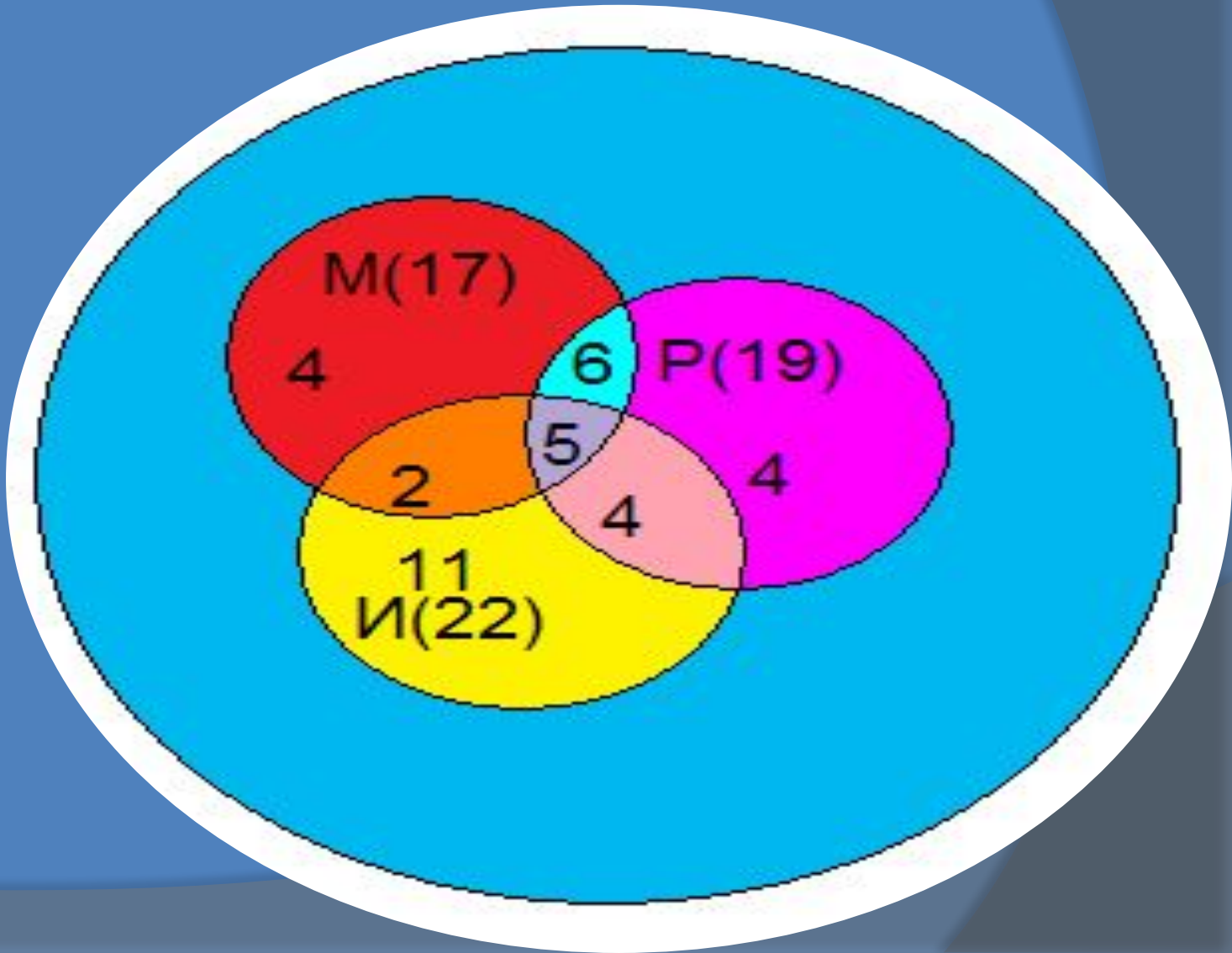

Составление задач, имеющих практическое значение

Задача

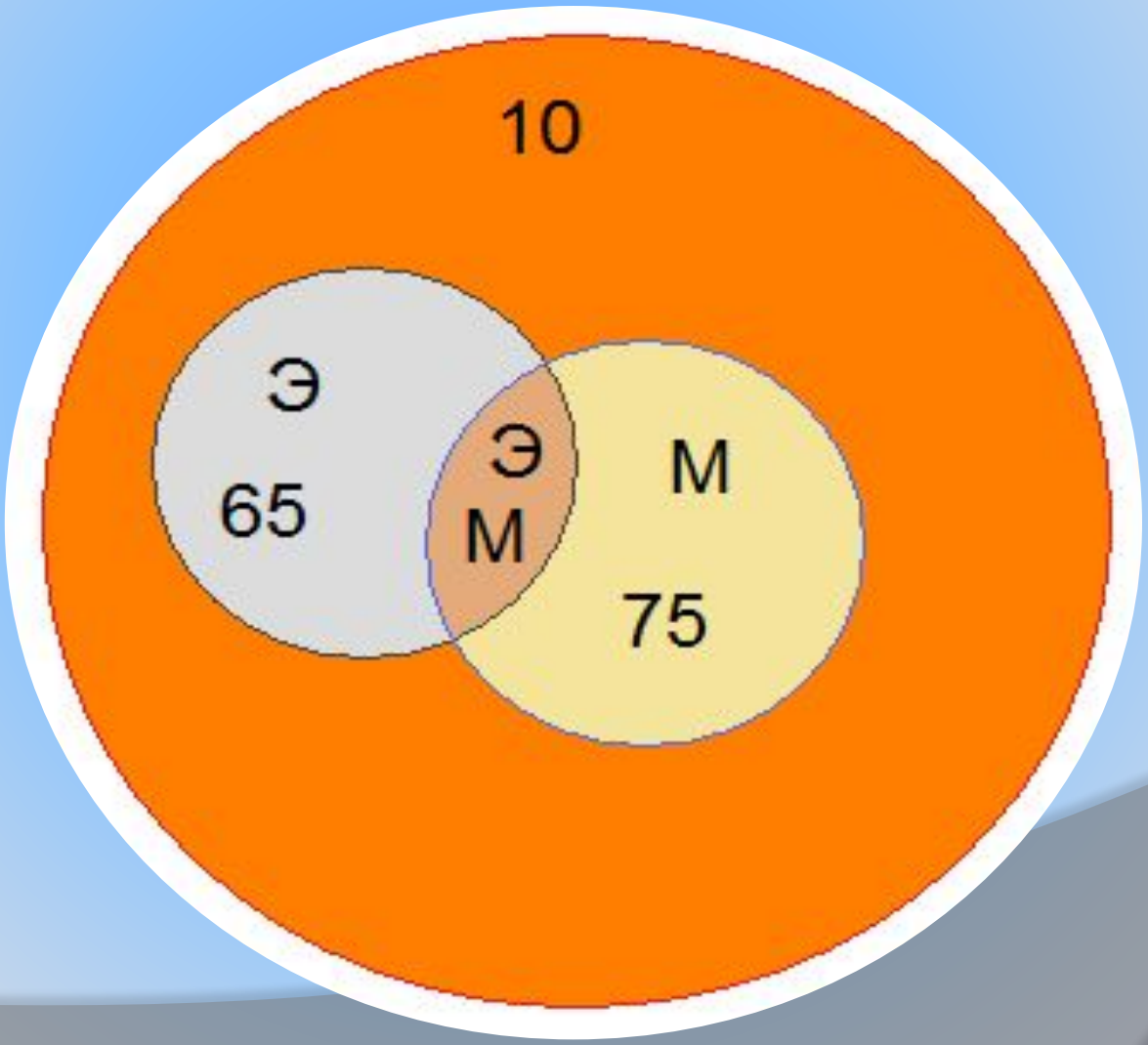

Составление задач, имеющих практическое значение

Задача 3.

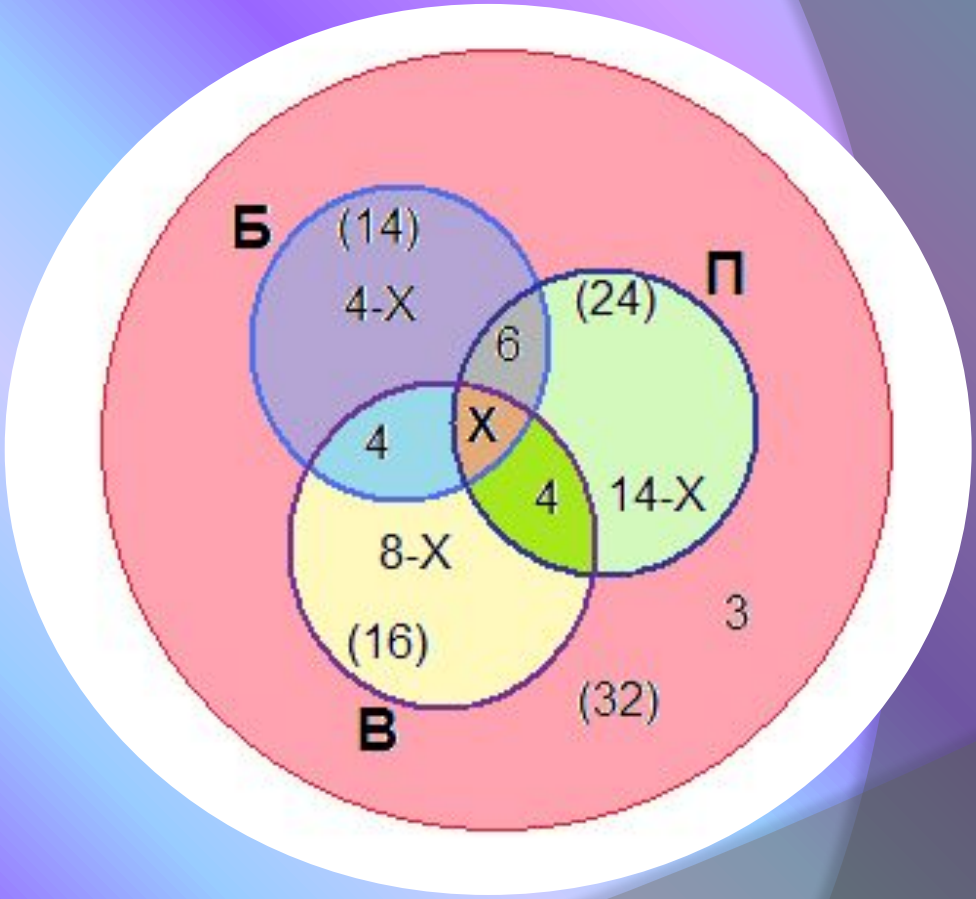

1)32-4=28(ч.) – играют хотя бы в одну игру.

2)14-6-4-Х=4-Х (ч.) – играют только в баскетбол.

3)24-6-4-Х=14-Х (ч.) – играют только в пионербол.

4)16-4-4-Х=8-Х (ч.) – играют только в волейбол.

5)4-Х+14-Х+8-Х+4+6+4=29 (ч.)

40-3Х=28

3Х=12

Х=4(ч.)

Интеллектуальный марафон , заочный тур

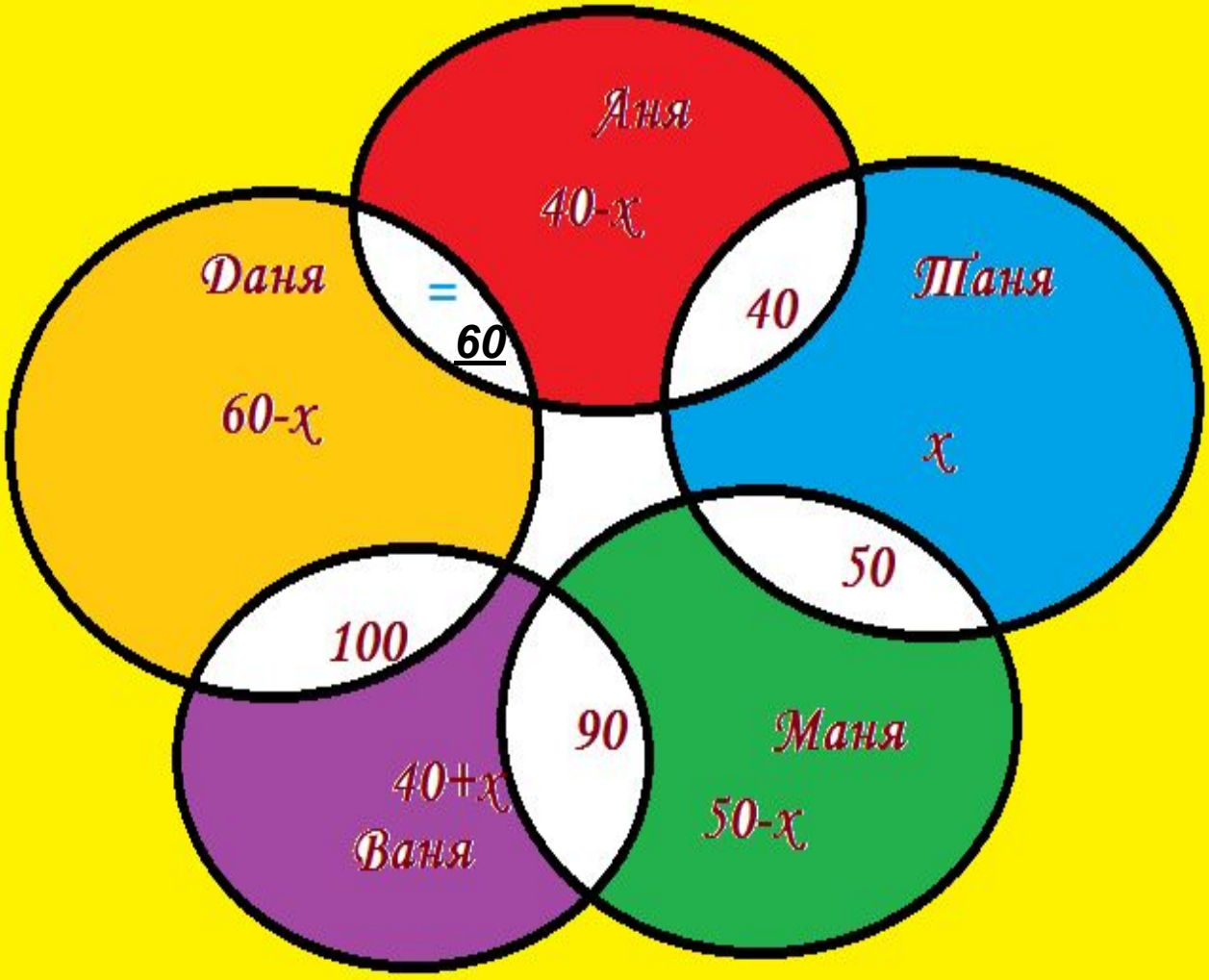

- ***Ты человек, а значит, ты***
- ***Обязан рассуждать –***
- ***А без логичной простоты***
- ***Ты будешь пропадать.***
- ***Пусть за собой она зовёт –***
- ***Уйми в коленях дрожь!***
- ***Коль с Логикой пойдёшь вперёд –***
- ***Нигде не пропадёшь!***
- ***(С. Алдошин)***

Алгоритм решения задач с помощью кругов Эйлера - Венна

- Записываем краткое условие задачи.
- Выполняем рисунок.
- Записываем данные в круги (или в диаграмму Эйлера).
- Выбираем условие, которое содержит больше свойств.
- Анализируем, рассуждаем, не забывая записывать результаты в части круга (диаграммы).
- Записываем ответ.