Медиана. Биссектриса. Высота.

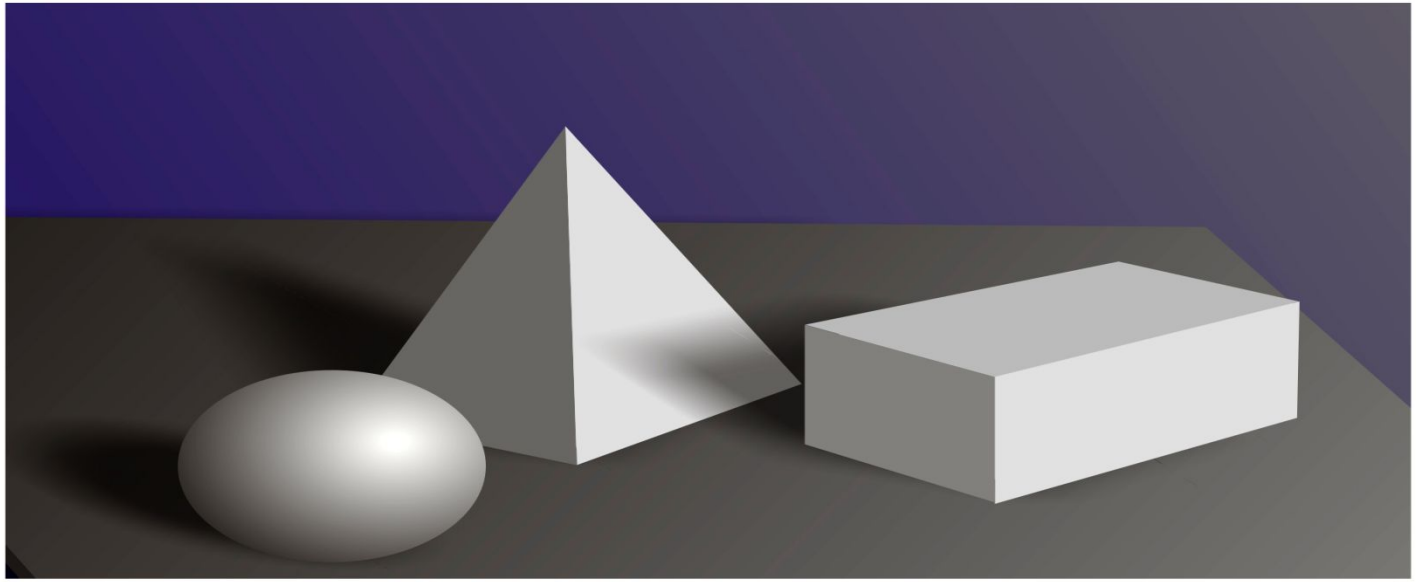

«Элементы треугольника»

Выполнил работу ученик 10 класса
Тамбовцев Кирилл.

Как называется отрезок CH на рисунке?

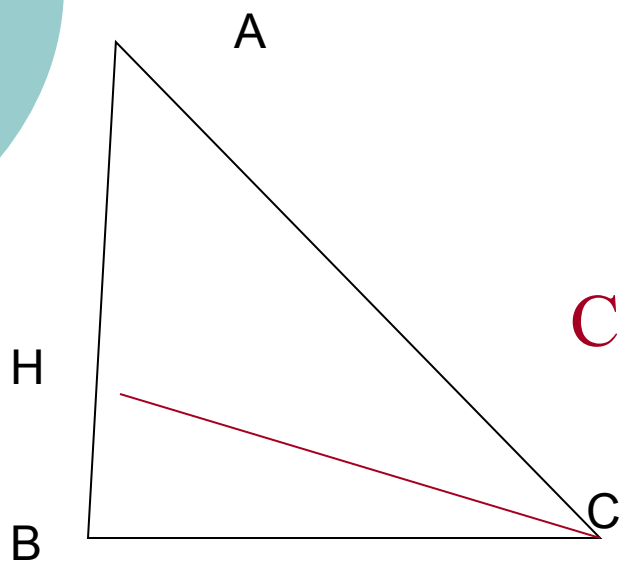

CH ⊥ AB

CH - высота

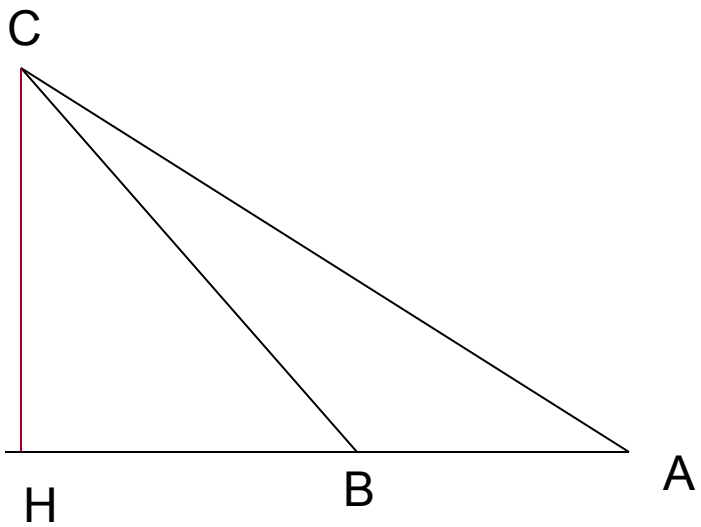

Сформулировать определение высоты треугольника:

Высотой треугольника называется перпендикуляр, проведённый из вершины треугольника к прямой, содержащей противоположную сторону.

Как называется отрезок ВК на рисунке?

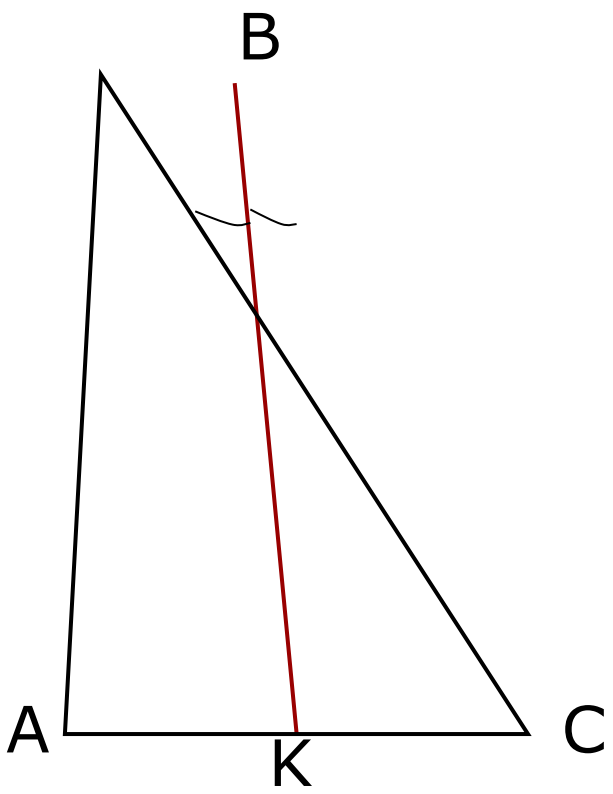

$\angle ABK = \angle CBK$

ВК - биссектриса

Сформулировать определение биссектрисы треугольника:

Биссектрисой треугольника называется отрезок биссектрисы угла треугольника, соединяющий вершину треугольника с точкой противоположной стороны.

Как называется отрезок АМ на рисунке?

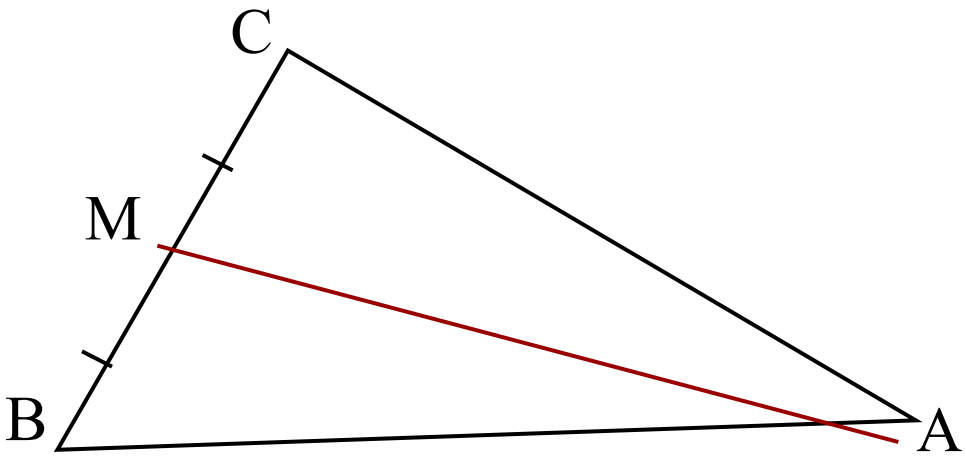

BM = MC

AM – медиана

Сформулировать определение медианы треугольника:

Медианой треугольника ***называется отрезок, соединяющий вершину треугольника с серединой противоположной стороны***

Как называется треугольник, две стороны которого равны равны?

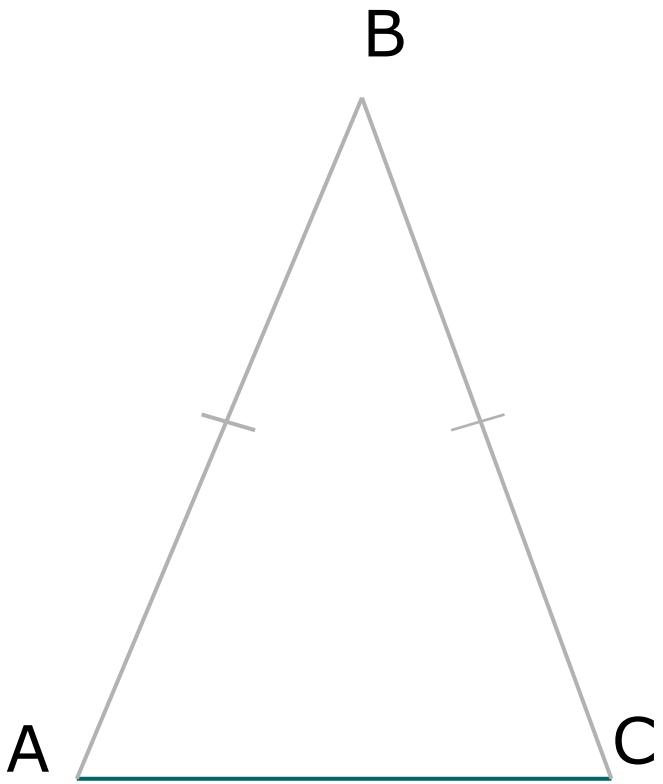

равнобедренным.

Равные стороны называются ***боковыми,***

а третья сторона – ***основанием*** равнобедренного треугольника

Назовите основание и боковые стороны данных треугольников

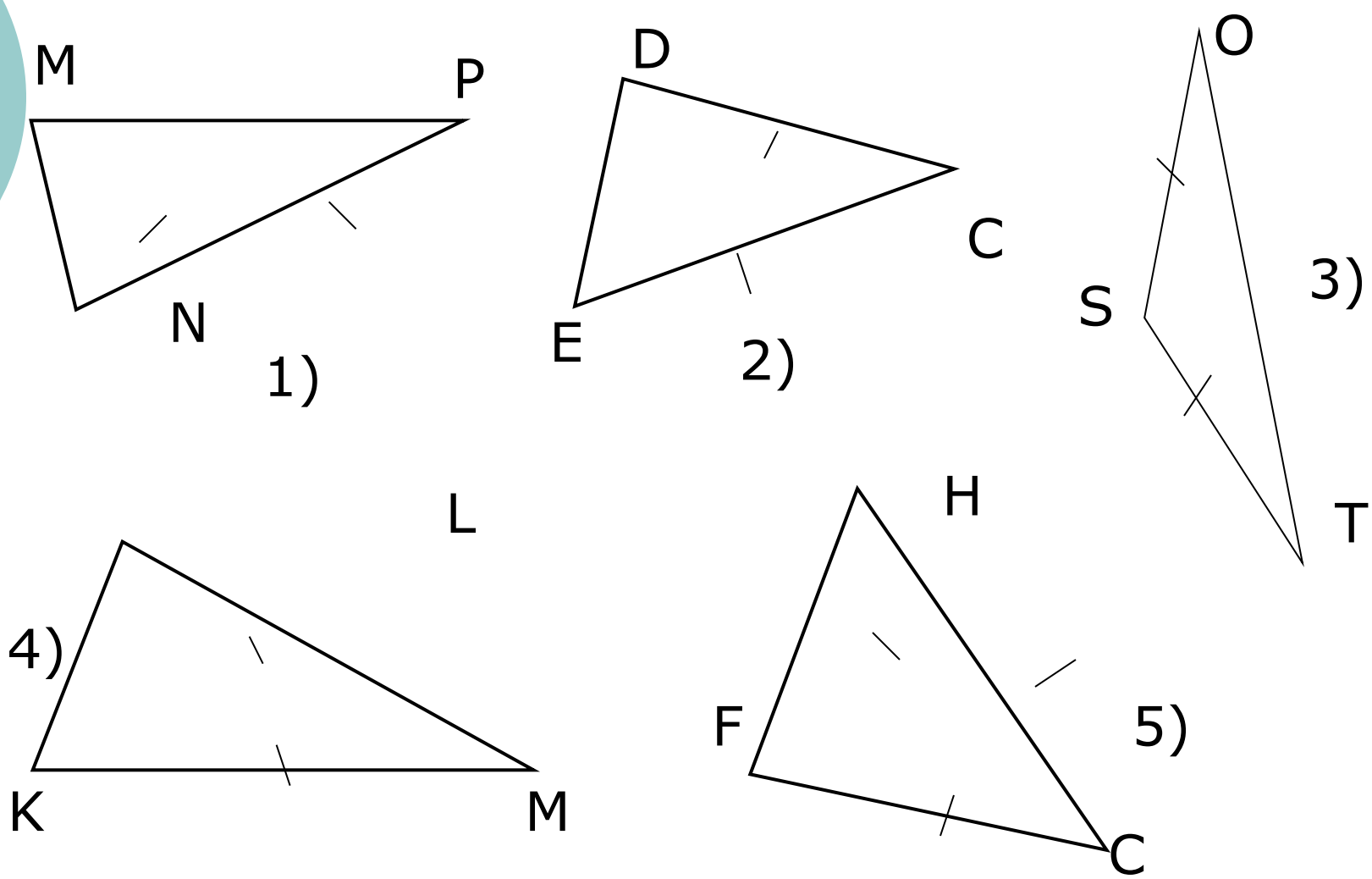

Какие из данных треугольников являются равнобедренными, почему?

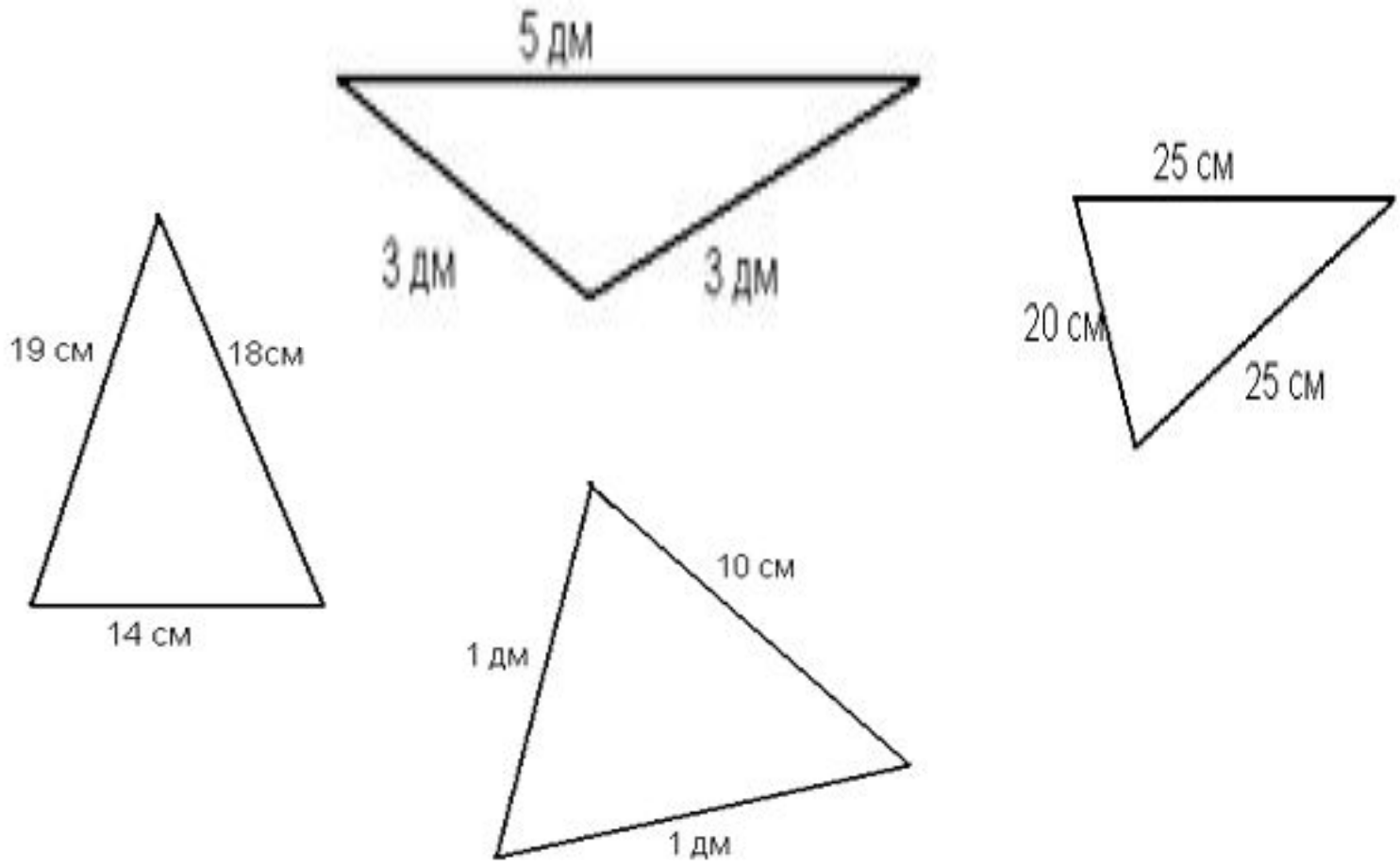

Как называется треугольник, все стороны которого равны равны?

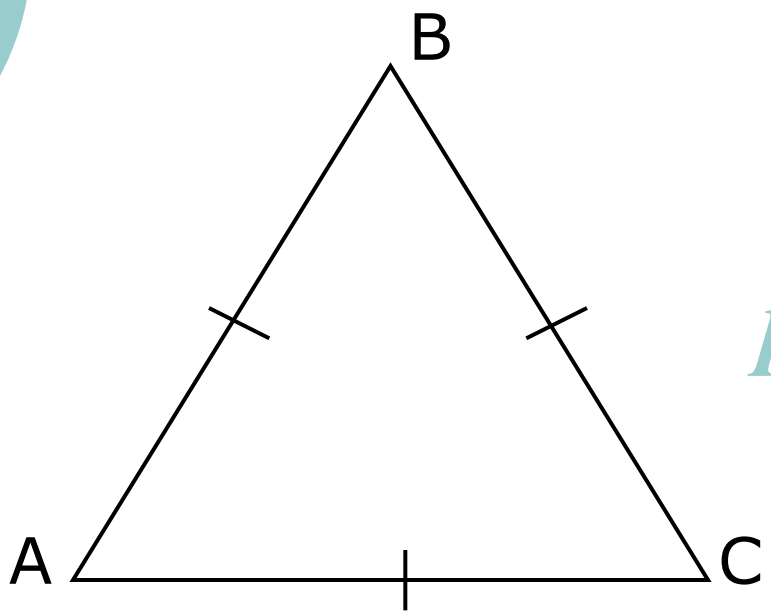

AB = BC = AC

равносторонним

Теорема 1

В равнобедренном треугольнике углы при основании равны

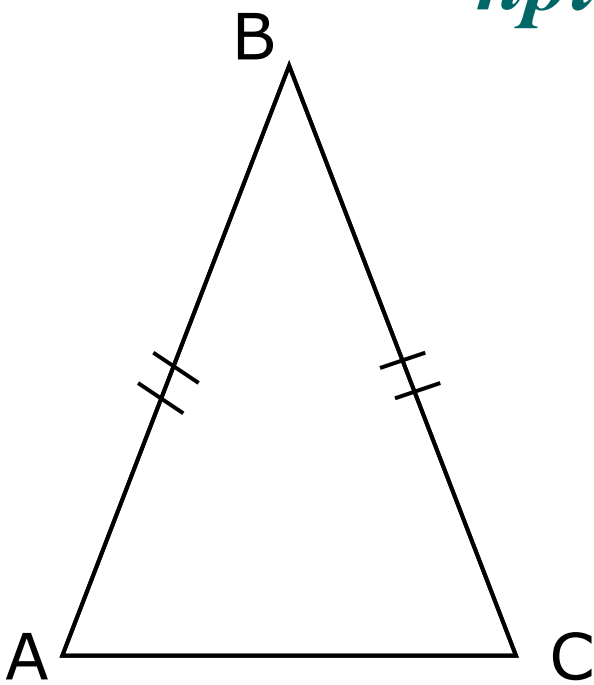

Дано: ΔABC – равнобедренный, AC – основание

Доказать: $\angle A = \angle C$

Теорема 2

В равнобедренном треугольнике биссектриса, проведённая к основанию,
является медианой и высотой

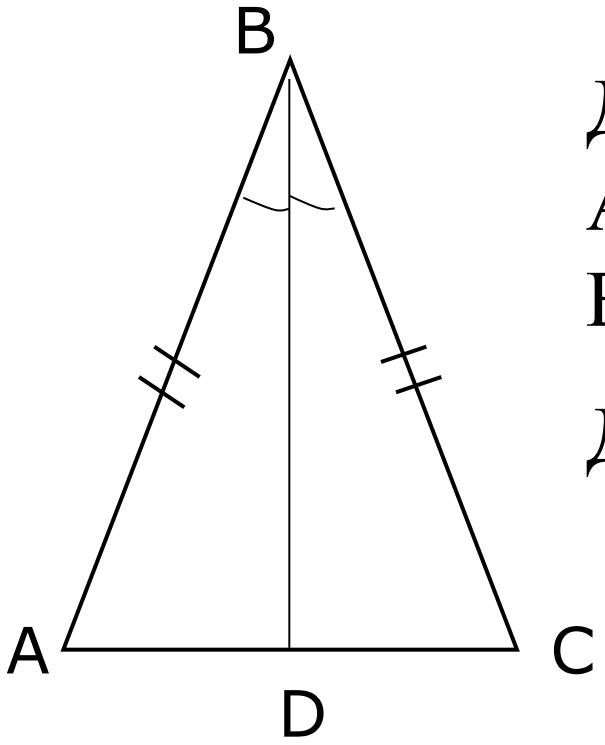

Дано: ΔABC –равнобедренный,
AC – основание,
BD – биссектриса.

Доказать: 1. BD – медиана

2. BD – высота

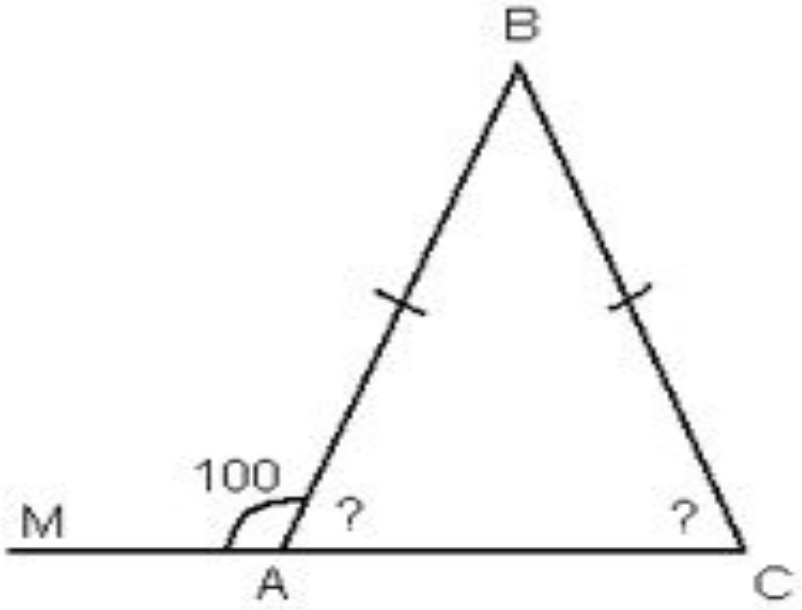

- Треугольник АВС – равнобедренный, найдите углы А и С в треугольнике АВС

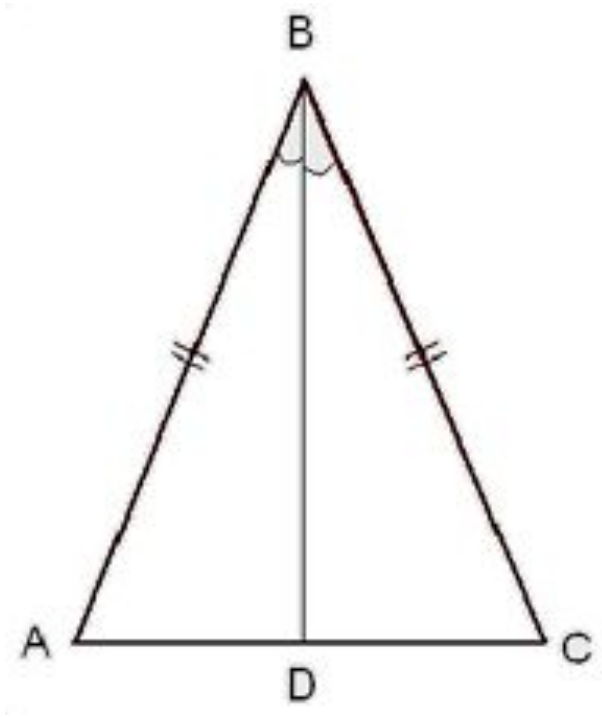

Треугольник ABC – равнобедренный, AC – основание, BD – биссектриса,

угол ABD = 37°, AC = 25 см.

Найдите

- ∠ B,∠BDC и DC.