Урок геометрии в 7 классе по теме: «Окружность»

Выполнила: Учитель КСОШ №2
Суслова М.Г.

Цели урока:

- ввести понятие определения;
- систематизировать сведения об окружности, известные учащимся из курса математики предыдущих классов;
- уделить особое внимание отработке определения окружности и ее элементов.

Анализ самостоятельной работы и ее итоги.

Вводная беседа «В мире окружностей».

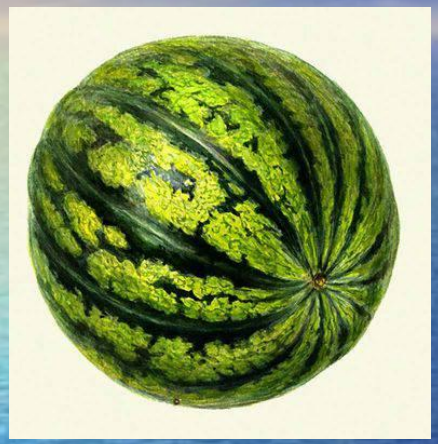

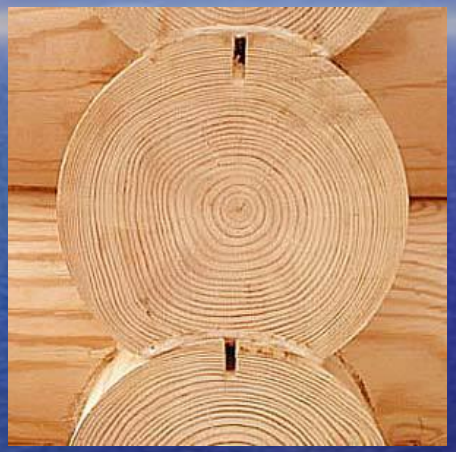

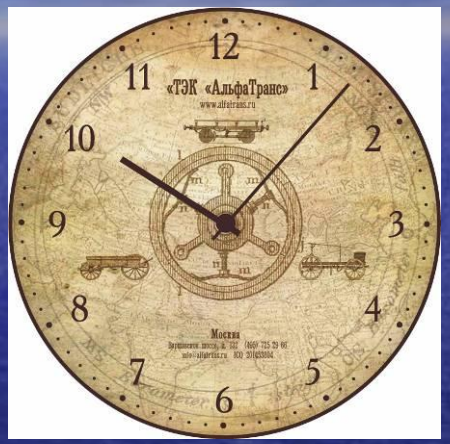

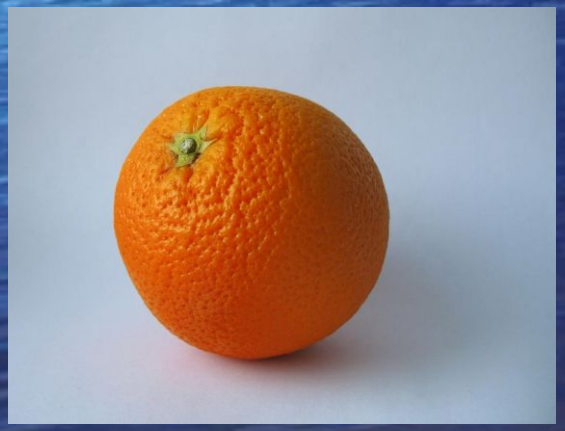

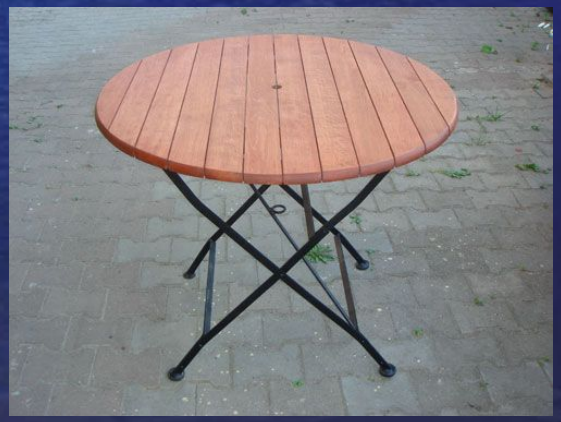

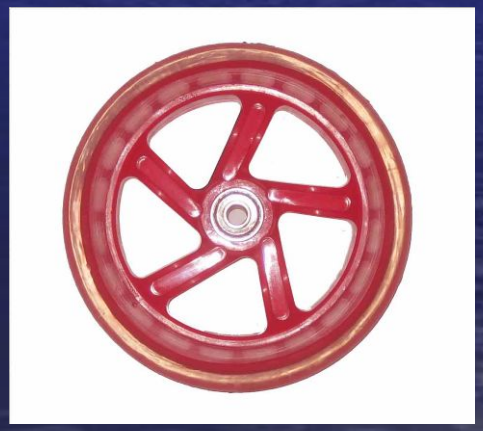

Работа с учебником по изучению материала.

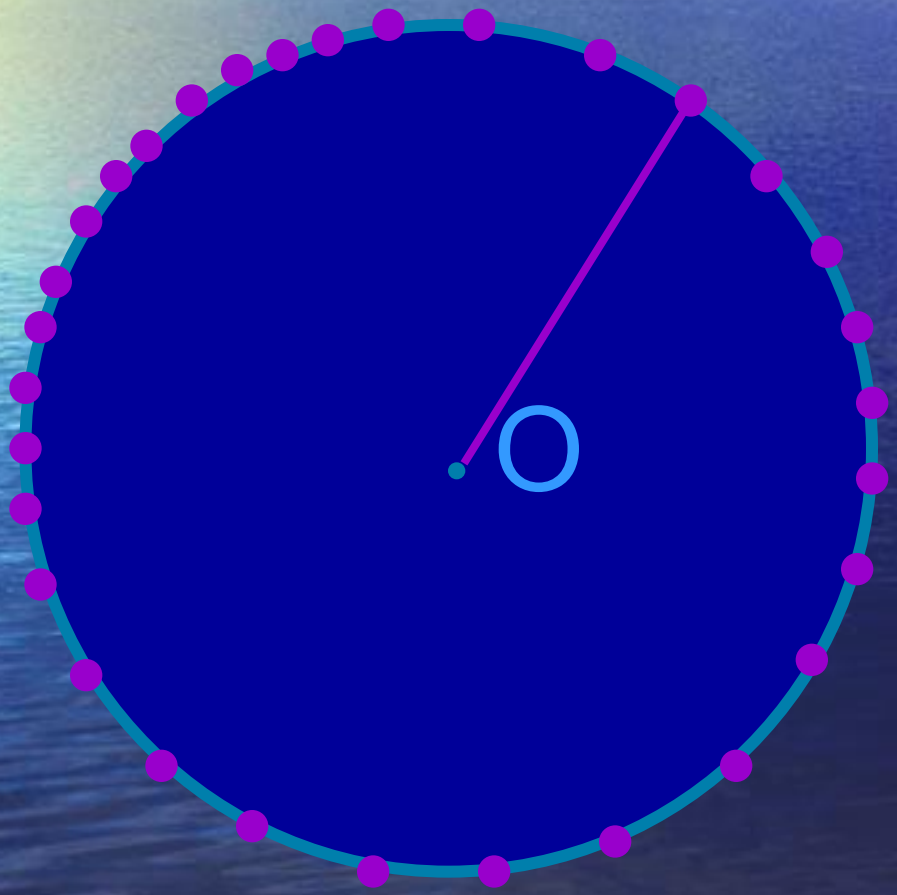

Окружностью называется геометрическая фигура, состоящая из всех точек, расположенных на заданном расстоянии от данной точки. Данная точка называется *центром* окружности. Отрезок, соединяющий центр с какой либо точкой окружности – *радиусом* окружности.

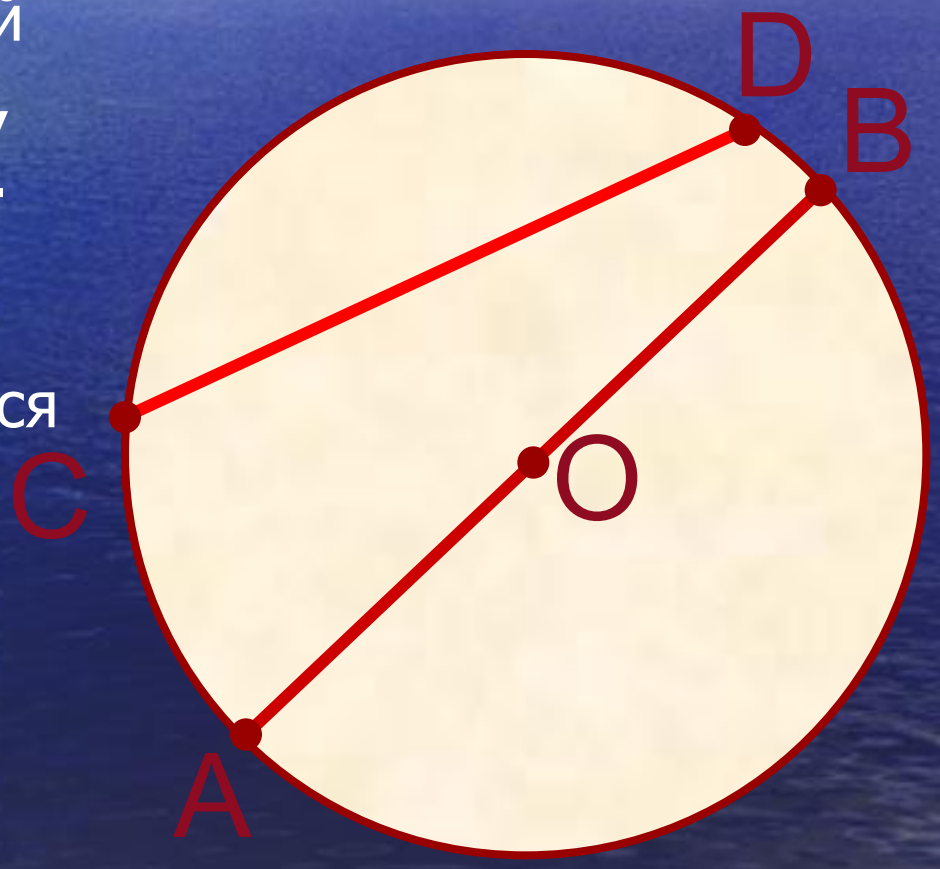

Отрезок, соединяющий две точки окружности, называется ее *хордой*. Хорда, проходящая через центр окружности, называется *диаметром*.

Любые две точки окружности делят ее на две части. Каждая из этих частей называется *дугой* окружности.

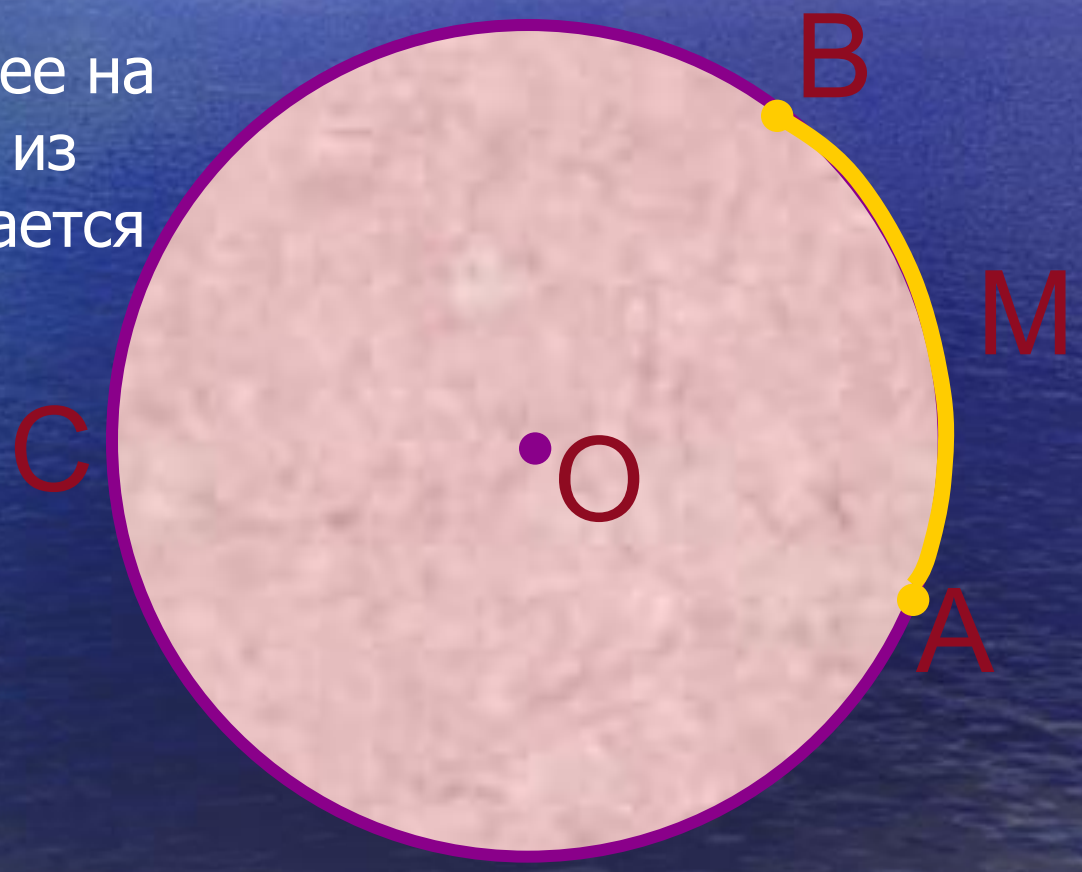

Часть плоскости, ограниченная окружностью, называется *кругом*.

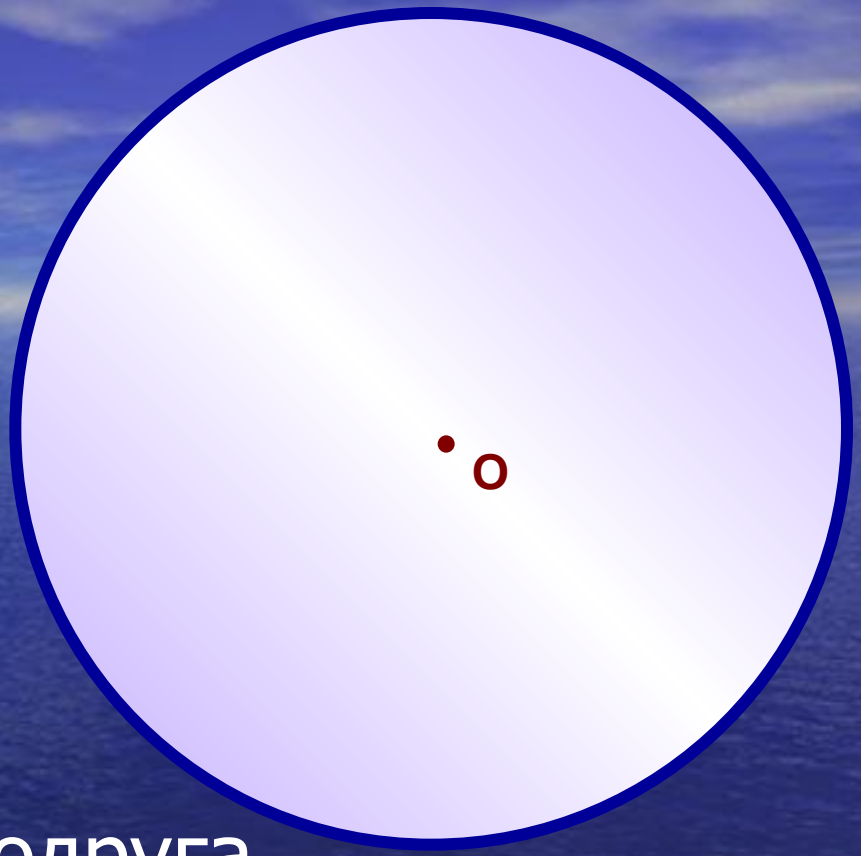

У круга есть одна подруга,
Знакома всем её наружность:
Она идет по краю круга
И называется окружность.

По готовым рисункам определить радиусы, хорды, диаметры, дуги, полуокружности

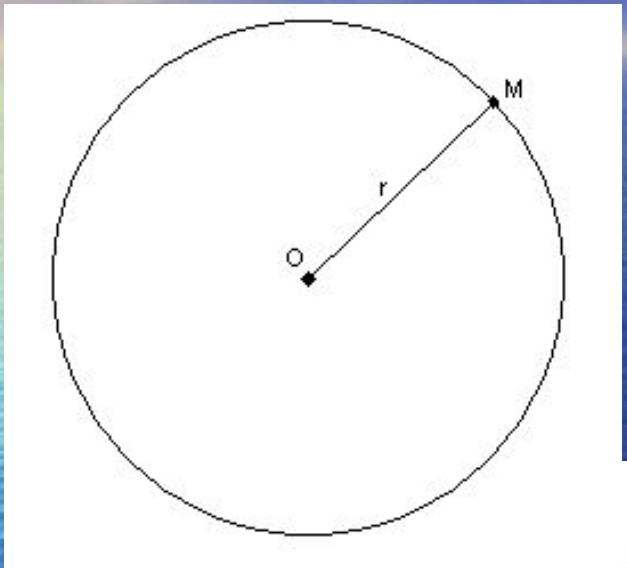

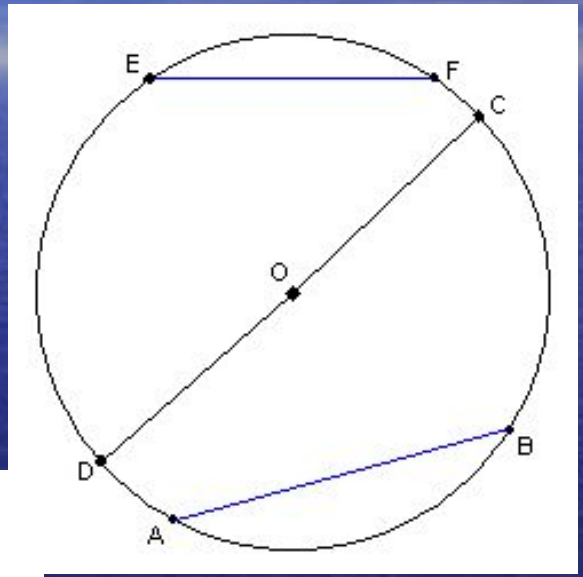

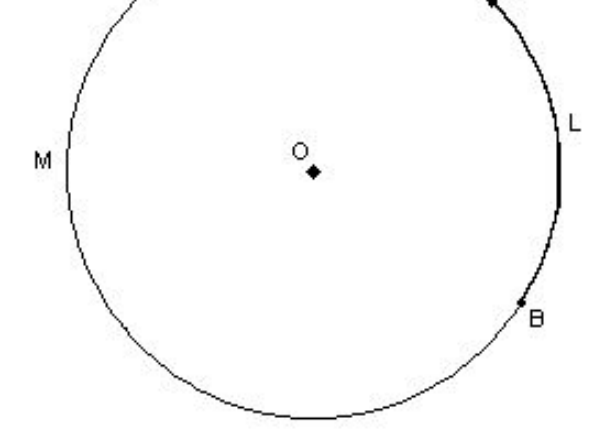

Проверка усвоения изученного материала

- Решить задачи №143 (устно), 144, 147.

Построения циркулем и линейкой.

Построение угла равного данному

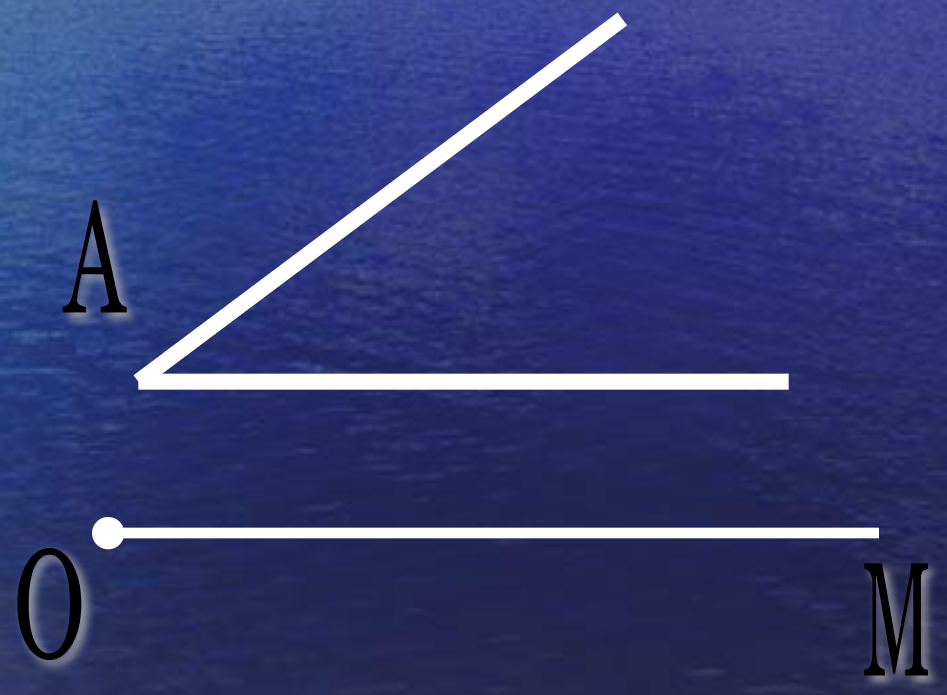

Провести окружность произвольного радиуса с центром в вершине А.

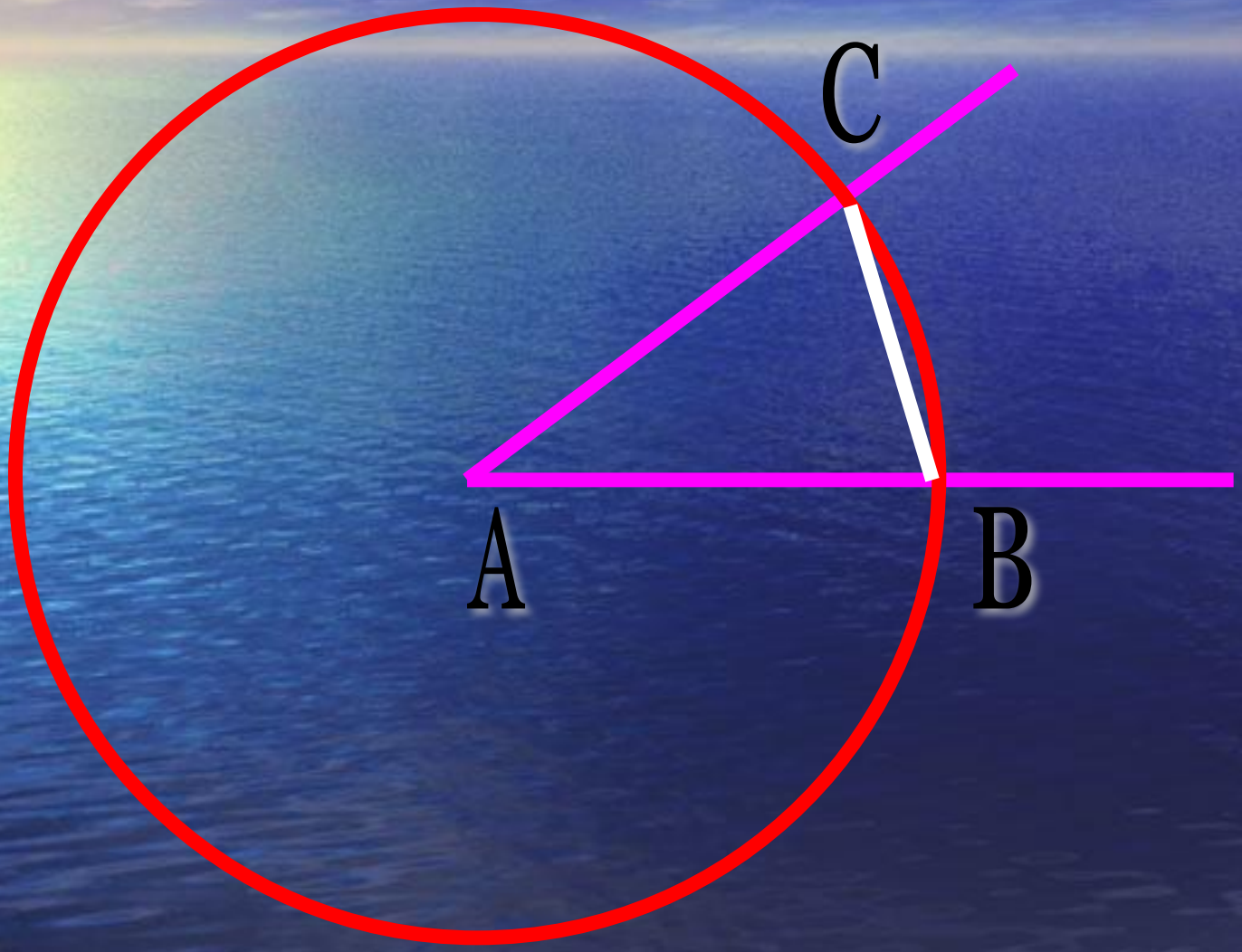

Решение

1.

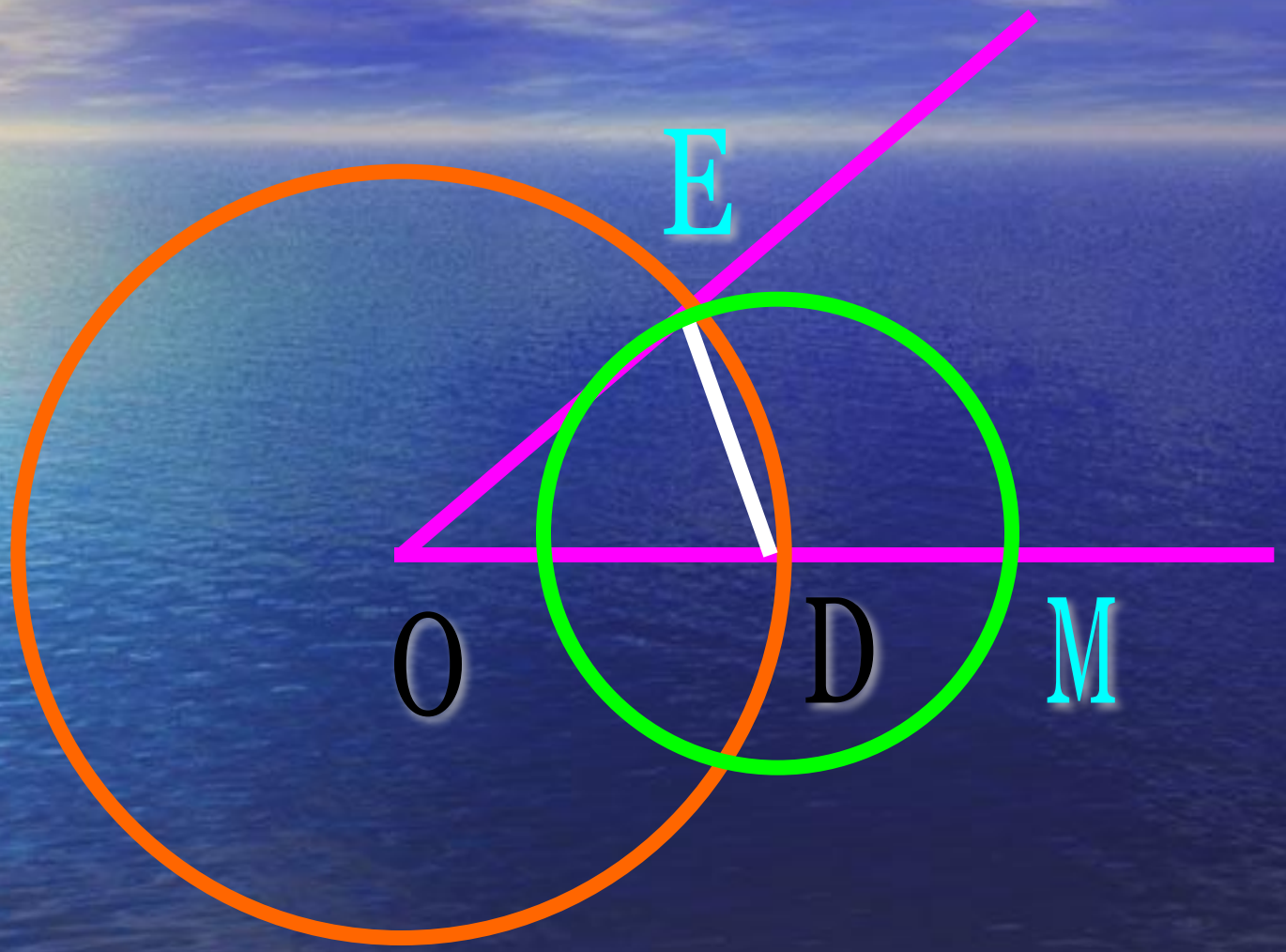

Провести окружность того же радиуса с центром в начале данного луча ОМ.
2. Провести окружность с центром в точке D радиуса ВС.
3. Вывод: треугольники АВС и ODE равны (по третьему признаку), т.е. построенный угол МОЕ равен данному углу А.

E
O
D
M

Построение биссектрисы угла.

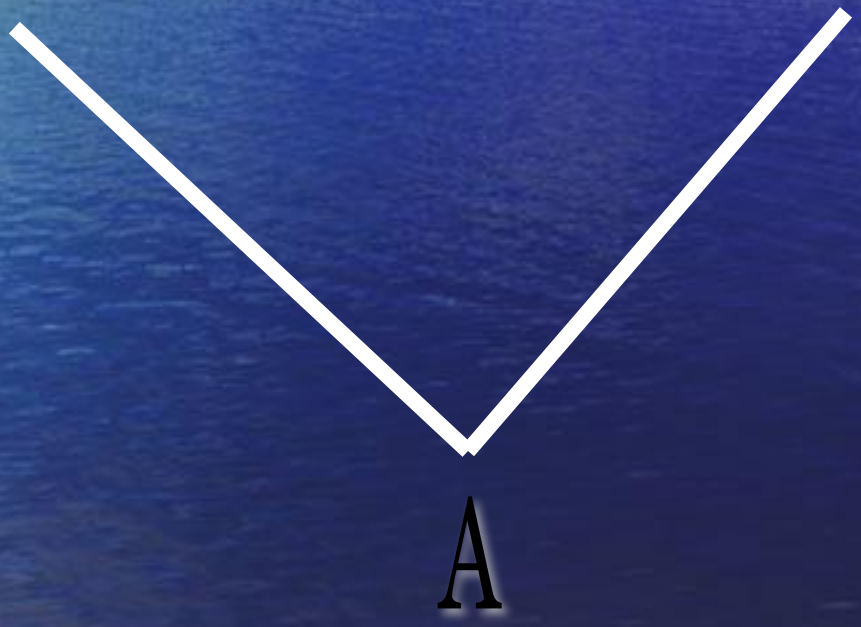

Решение

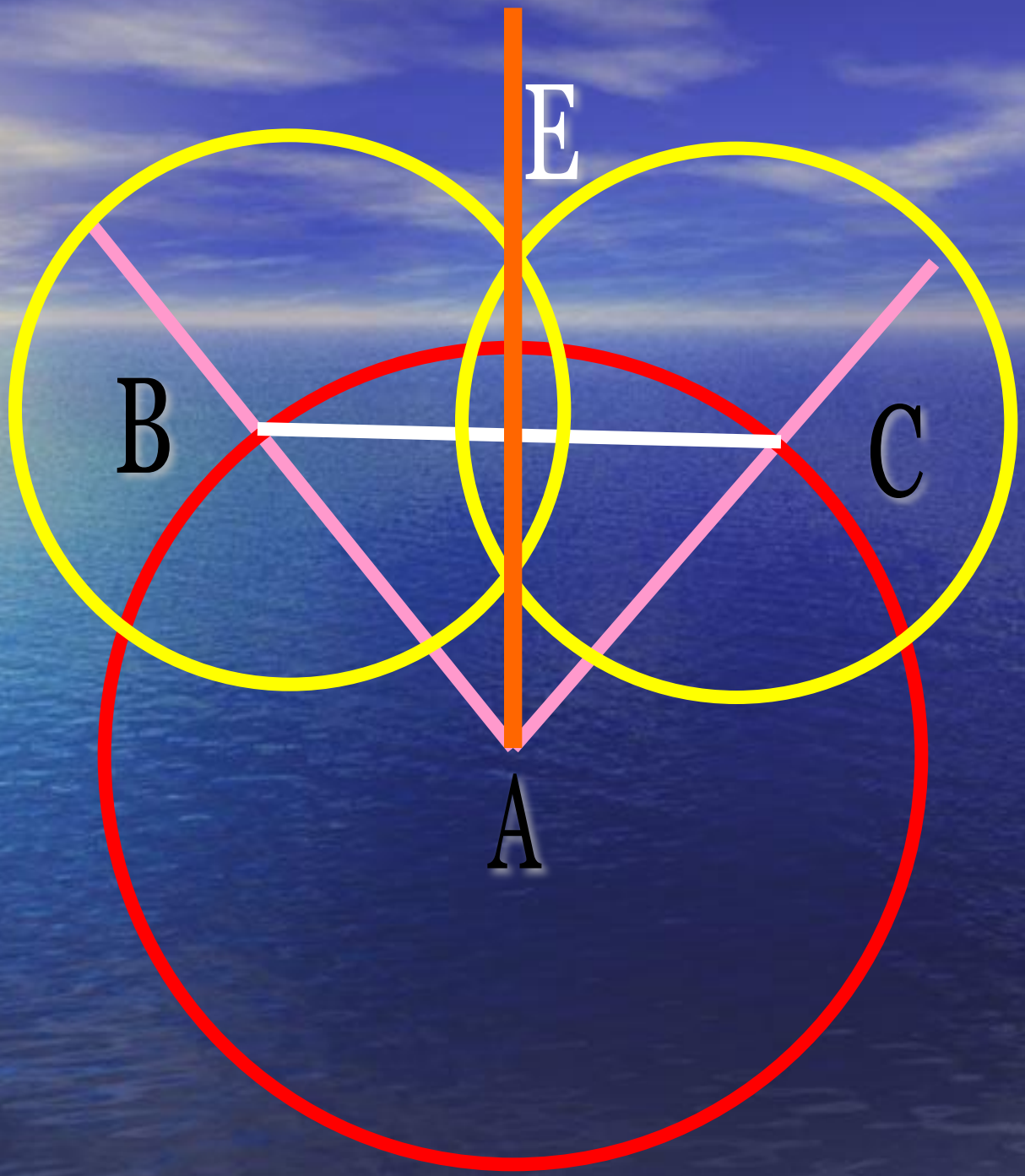

1. Провести окружность произвольного радиуса с центром в точке А.
2. Провести две окружности одинакового радиуса ВС с центрами в точках В и С.
3. Рассмотреть треугольники АСЕ и АВЕ (они равны по трем сторонам).
4. Вывод: угол САЕ равен углу ВАЕ, т.е. луч АЕ биссектриса данного угла ВАС

E
B
C
A

Самостоятельная работа

I вариант

Отрезки КМ и EF являются диаметрами окружности с центром О. Докажите, что:

а)угол FEM равен углу KME; б) KE и MF равны.

II вариант

Отрезки МЕ и РК являются диаметрами окружности с центром О. Докажите, что:

а)угол ЕМР равен углу МРК ; б) отрезки МК и РЕ равны.

Итоги урока.

- Что повторили на уроке?
- Что узнали нового?

Домашнее задание

П.21, вопросы 16 (стр.50), задачи №145, 146.