Первые уроки геометрии. Углы.

Попова О.В.,
учитель математики высшей категории
Рекк Е.В.,
учитель математики и информатики I категории

5klass.net

- **Класс:** 7 «А»
- **Дата:** ноябрь 2010 года
- **Предмет:** геометрия
- **Тип урока:** объяснение нового материала
- **Тема урока: «Первые уроки геометрии. Углы»**
- **Форма урока:** комбинированный урок

Цели урока:

Развивающие

- развитие логического мышления
- развитие умений выделить и изучить новое
- развитие графических навыков
- умение решать и оформлять геометрические задачи по изученной теме
- развитие культуры речи
- развитие навыков работы учащихся с математическими терминами
- развитие памяти

Воспитательные

- воспитать личные качества: аккуратность, точность в работе, требовательность к себе
- воспитать внимание, память, сосредоточенность
- привить чувство ответственности за выполняемое задание
- формирование умения критически оценивать свою работу

Обучающие

- закрепить изученные свойства, понятия углов
- знать все предложенные виды углов
- уметь находить и обозначать углы
- уметь находить внутреннюю и внешнюю области угла
- знать понятие развернутого угла
- уметь по рисунку определить, как луч делит угол на два угла
- уметь измерять и сравнивать углы
- при проведении опроса уметь сформулировать все определения и свойства лучей
- при проведении самостоятельной работы на решение задач по готовым чертежам учащиеся отрабатывают навык решения задач на луч и угол

Задачи:

- заинтересовать предметом - геометрия
- создать атмосферу сплоченности коллектива
- внести в предметы математика и информатика элементы занимательности

Ожидаемые результаты:

- интерес к предмету
- применение информатики в геометрии
- улучшение качества обучаемости учащихся

Раздаточный материал:

- мини-конспект урока
- задачи с готовыми чертежами

Подготовительный этап урока:

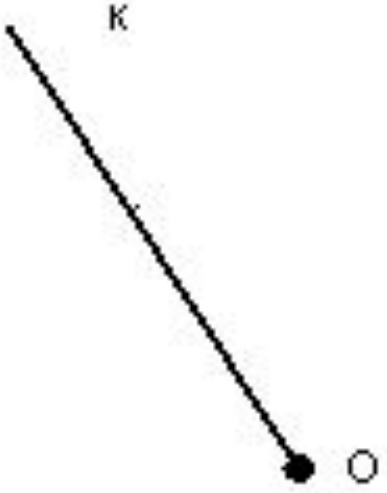

- на прошлом уроке геометрии учащиеся познакомились с понятием луча, его обозначением и видами. На следующий урок предлагалось выучить материал и принести с собой циркуль.

План урока:

- Вступление (организационная часть урока) 2 мин
- Опрос 8 мин
- Объяснение нового материала 8 мин
- Закрепление нового материала 8 мин
- Решение задач с готовыми чертежами 10 мин
- Подведение итогов (выставление оценок) 3 мин
- Домашнее задание

Вступительные слова

Изучите азы науки,
прежде чем взойти на ее вершины.
Никогда не беритесь
за последующее,
не усвоив предыдущее.
И.П.Павлов.

Первые уроки геометрии. Углы.

- Устный опрос:
  - Что такое луч?
  - Что является началом и концом луча?
  - Как обозначается луч?

Ответы

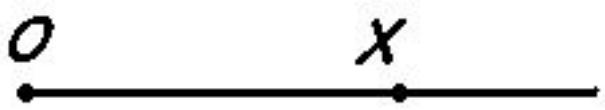

- *Луч-это часть прямой, ограниченная точкой.*
- *Луч имеет начало(точка), но не имеет конца.*
- *Луч обозначается либо одной маленькой латинской буквой, либо двумя заглавными латинскими буквами; например h или OX.*

Объяснение нового материала. Определение угла.

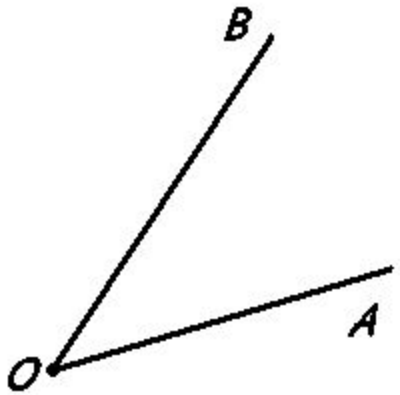

- У человека два плеча,
- А в сутках день да ночка.
- Углом назвали два луча –
- С началом в общей точке.

Н.Д.Зайцева

- ∟ АОВ или ∟ВОА

Определение развёрнутого угла

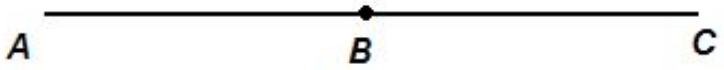

- На прямой отмечаете точку,
- Два луча получаете точно,
- А лучи, дополняя друг друга,
- Образуют развёрнутый угол.

Н.Д. Зайцева

- ∟*ABC* – развёрнутый угол с вершиной в точке В и со сторонами ВА и ВС

Понятия внутренней и внешней областей угла

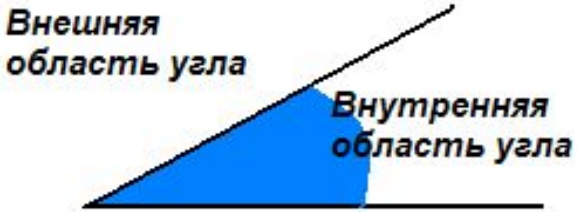

- Любой угол разделяет плоскость на 2 части. Если угол неразвёрнутый, то одна из частей называется **внутренней,** а другая **внешней областью** этого угла.
- Если угол развёрнутый, то любую из двух частей, на которые она разделяет плоскость можно считать внутренней областью угла.
- Фигуру, состоящую из угла и его внутренней области, так же называют углом.

Если луч исходит из вершины неразвёрнутого угла и проходит внутри угла, то он делит этот угол на два угла.

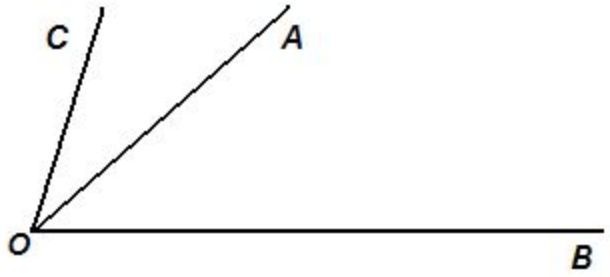

∟*COB* разделен лучом OA на два угла ∟*COA* и ∟*BOA.*

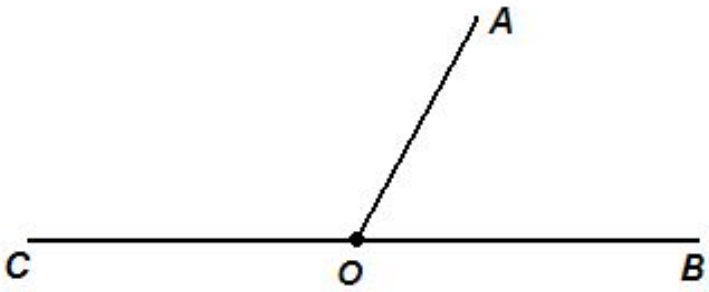

Виды углов

- Угол называется **прямым**, если он равен 90°.
- **Острый угол** – это угол, который меньше прямого угла, т.е. меньше 90°.
- **Тупой угол** – это угол, который больше 90°, но меньше 180°, т.е. больше прямого, но меньше развёрнутого угла.

Прямой угол

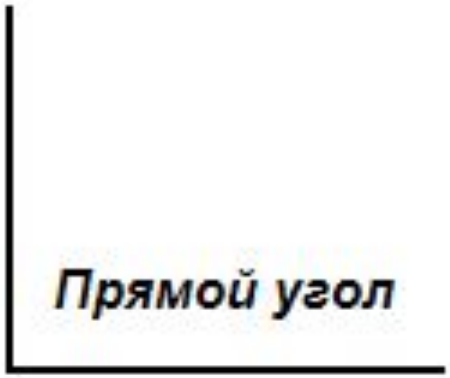

- Часто снег идёт зимой
- И приносит радости.
- Угол, помните, прямой –
- Девяносто градусов.

Н.Д. Зайцева

Острый угол

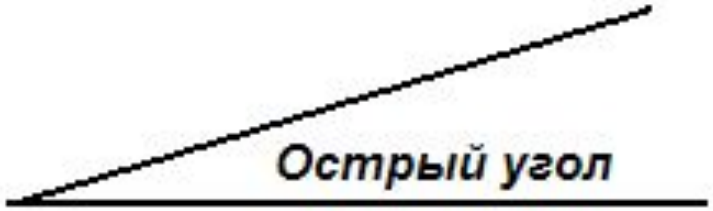

- Оля, Таня и Вова
- Отличаются ростом.
- Угол меньше прямого
- Называется острым.

Н.Д. Зайцева

Тупой угол

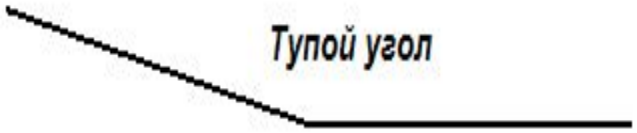

- Каждый день решай подольше –
- Не сходи с математической тропы.
- Уголок прямого больше,
- А развёрнутого меньше,
- Называют в математике тупым.

Н.Д.Зайцева

Краткий конспект

- ***Определение угла***

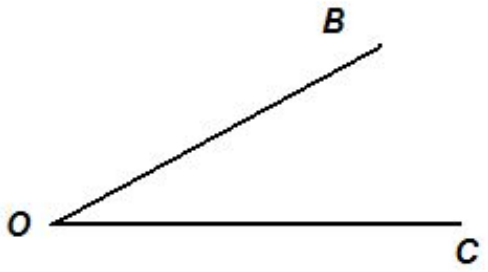

- _____– это геометрическая фигура, которая состоит из точки и двух лучей, исходящих из этой точки. Лучи называются **сторонами угла**, а их общее начало – **вершиной угла.**

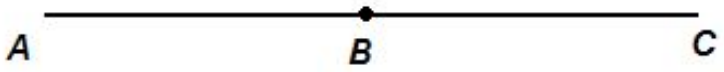

- ∟*BOC* – _____с вершиной в точке О и со сторонами ОВ и ОС.

- ***Определение развёрнутого угла***
- Угол называется _____, если обе его стороны лежат на одной прямой. Можно сказать, что каждая сторона _____ является продолжением другой стороны.

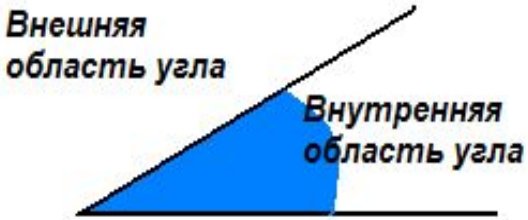

- ∟*ABC* –_____с вершиной в точке B и со сторонами BA и BC.

- ***Понятия внутренней и внешней областей угла***

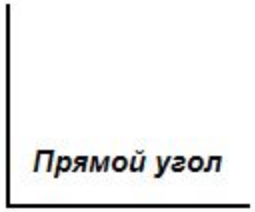

- Любой угол разделяет плоскость на 2 части.

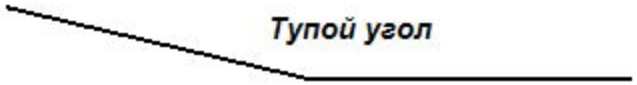

- Если угол неразвёрнутый, то одна из частей называется _____, а другая _____ этого угла.

- ***Виды углов***

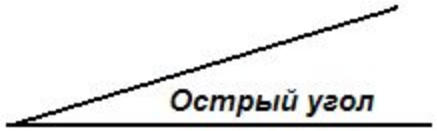

- Угол называется _____, если он равен 90°;
- _____, если он меньше прямого угла, т.е. меньше 90°;
- _____, если он больше 90°, но меньше 180°, т.е. больше прямого, но меньше развёрнутого угла.

Решение задач

1)

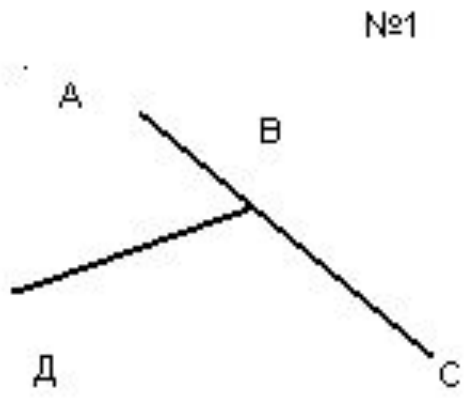

Запишите обозначения всех углов, изображенных на рисунке.

2) Какой из этих углов является развернутым?

3)

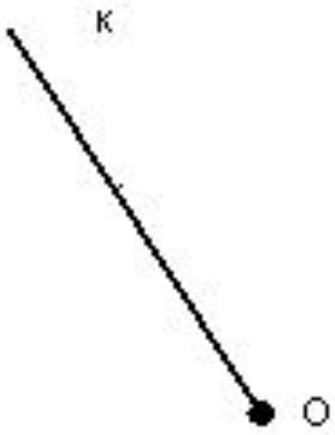

Проведите лучи *h* и *p* с началом в точке *O* так, чтобы угол *kp* был развернутым. Запишите обозначения всех получившихся углов.

4) Закрасьте внутреннюю область угла *M*.

5)

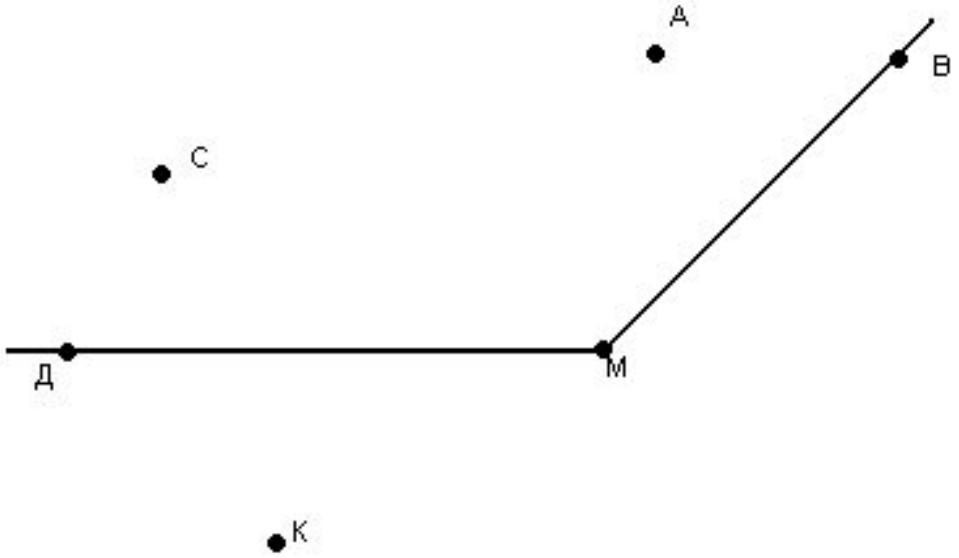

Какие точки лежат на сторонах угла *M*; внутри угла *M*; вне угла *M*?

6)

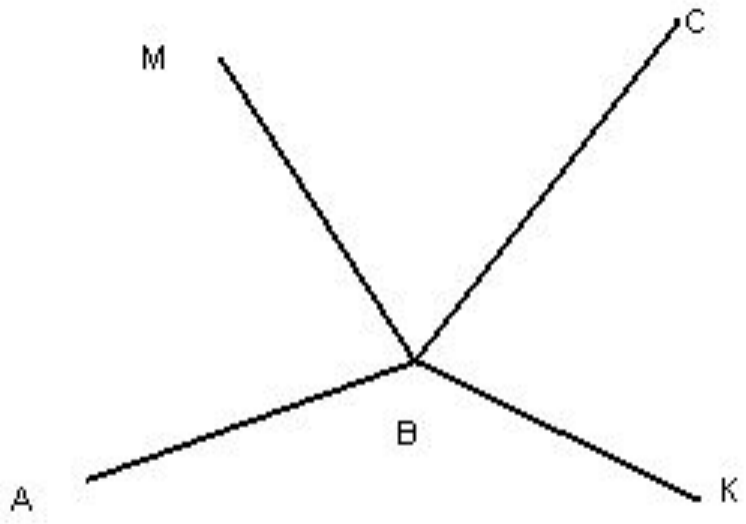

Какой луч на рисунке делит угол *ABC* на два угла? Объясните ответ.

7)

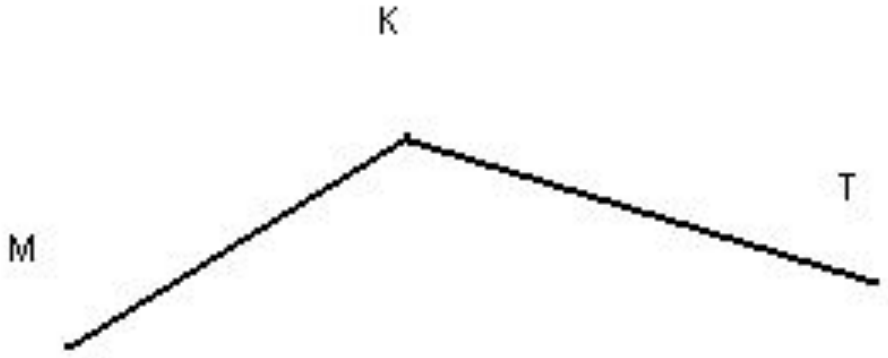

Проведите луч *KO*, который делит угол *MKT* на два угла, и луч *KC*, который не делит угол *MKT* на два угла.

Ответы

1) *ABD*, *DBC*, *ABC*

2) *ABC*

3) <*kp*, < *kh*, < *hp*

4)

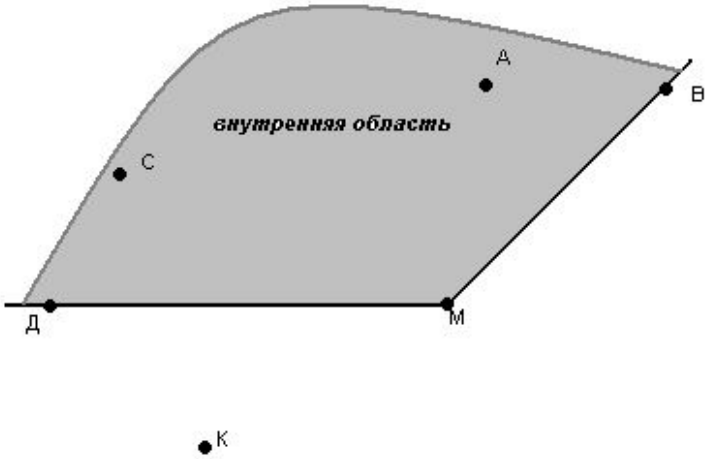

5) На: *D*, *B*, *M* . Внутри: *C*, *A*. Вне: *K*

6) Луч *BM* делит угол *ABC* на два угла, так как он исходит из вершины угла *ABC* и проходит внутри угла *ABC*. Луч *BK* не делит угол *ABC* на два угла, так как он исходит из вершины угла *ABC*, но не проходит внутри этого угла.

7)

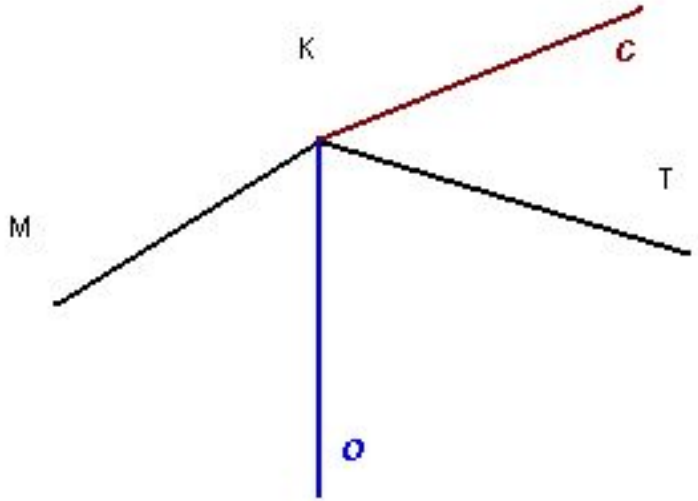

Домашнее задание

- Выучить новый материал (См. тетрадь + учебник § 2 стр.8-9)
- Выполнить задания по учебнику стр. 10 №9-13
- Возможно написание рефератов или презентаций по заданной теме.

Спасибо за внимание!!!