Урок геометрии в 8 классе

Осевая и центральная симметрии

Симметрия растений

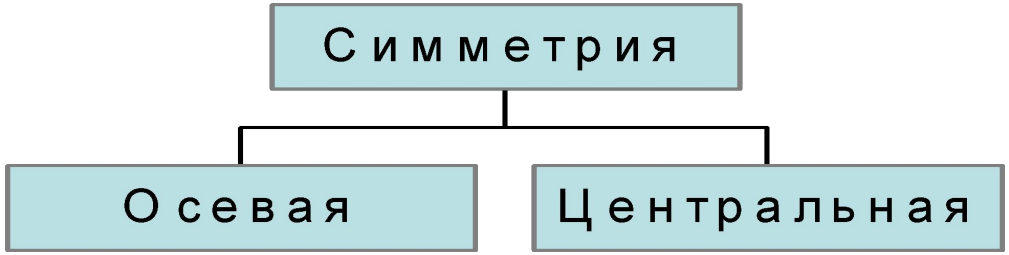

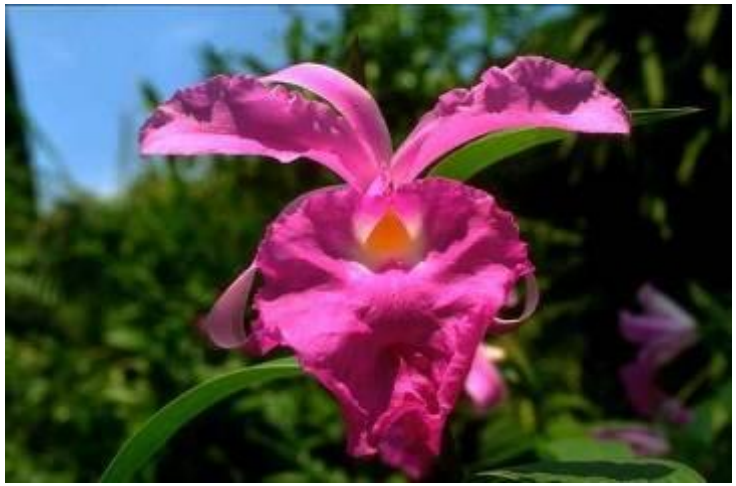

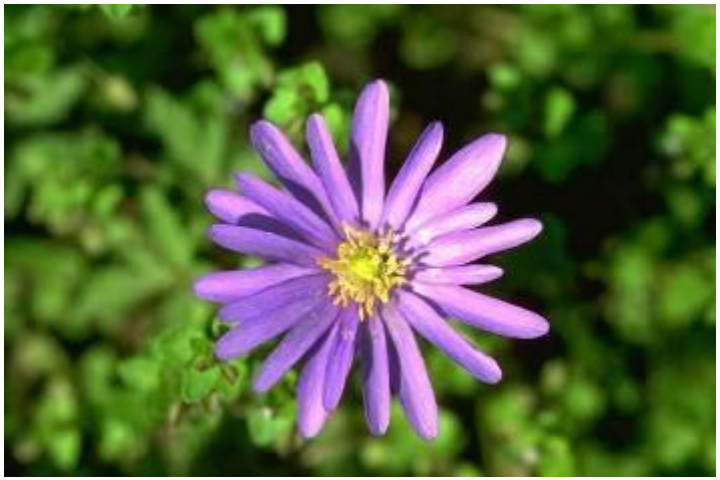

Симметрия в животном мире

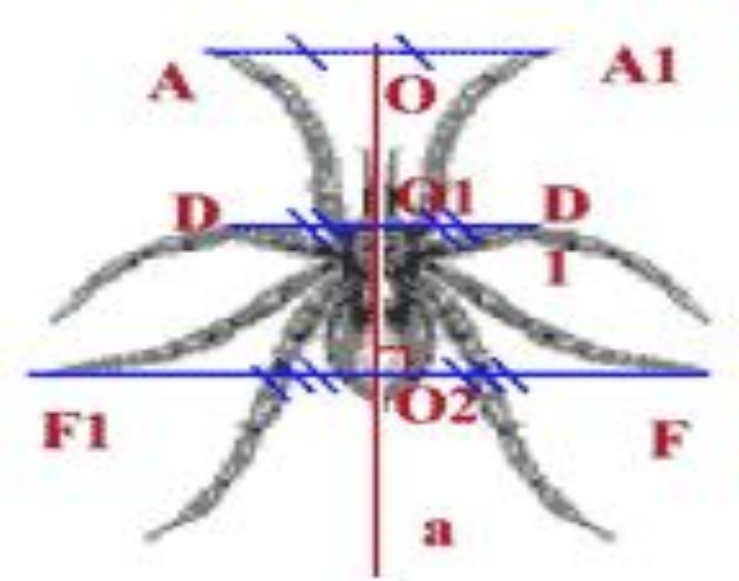

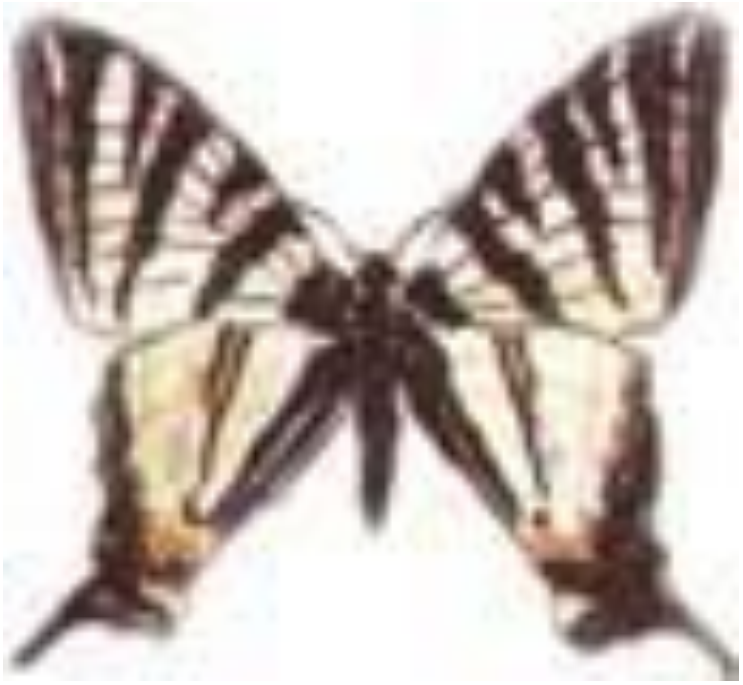

Симметрия в архитектуре

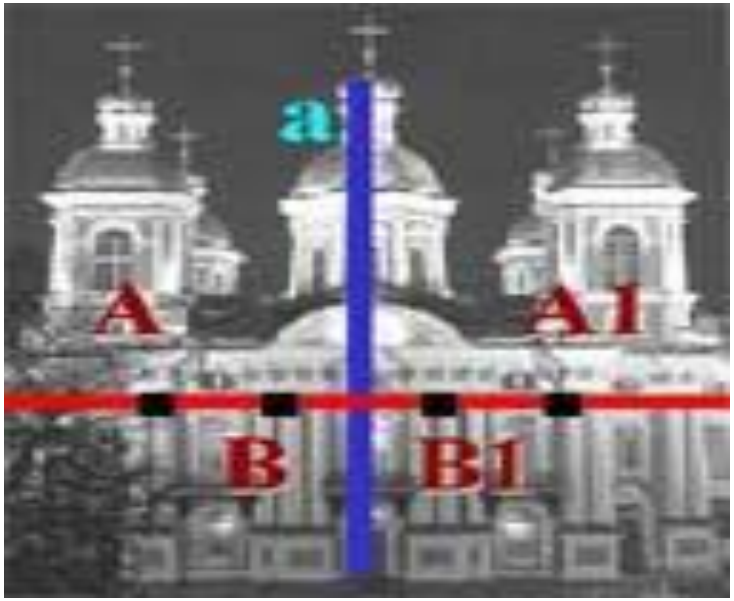

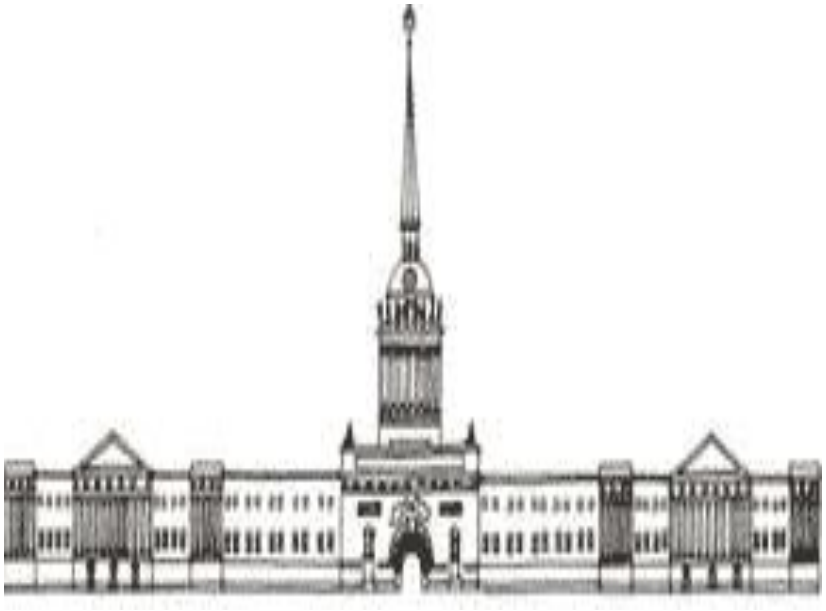

Примеры симметрии

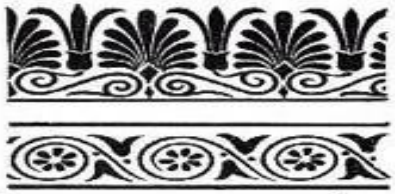

Симметрия бордюр

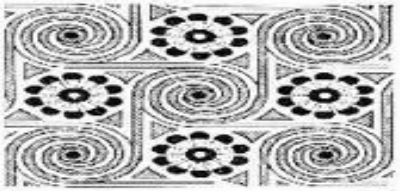

Симметрия переноса.

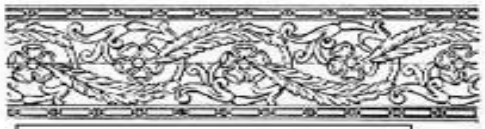

Симметрия. Орнамент.

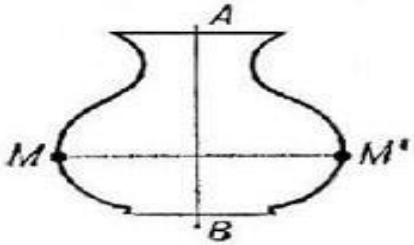

Кувшин. Плоская симметричная фигура.

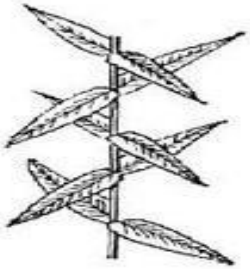

Крапива. Винтовая симметрия.

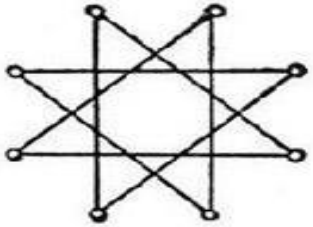

Звезда. Симметрия восьмого порядка

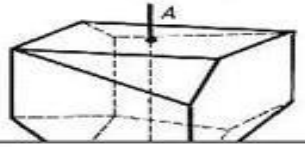

Многогранник. Зеркально-осевая

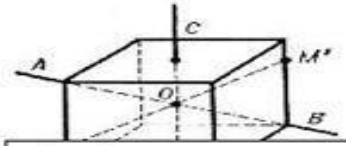

Куб. Симметрия третьего порядка.

Геометрические орнаменты

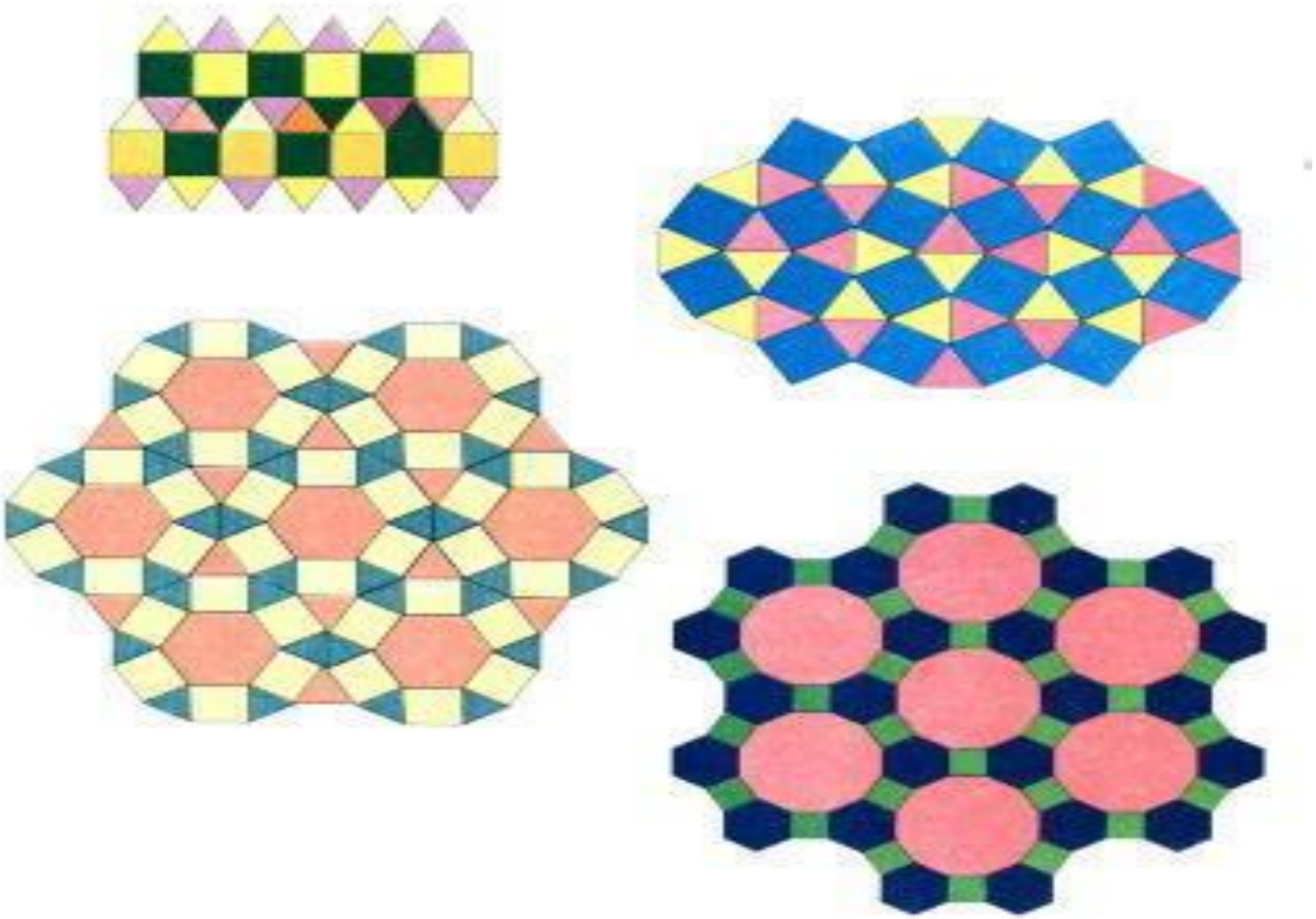

1) Сколько осей симметрии имеет фигура?

Вариант 1

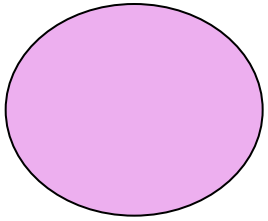

а) одну

б) две

в) четыре

г) множество

Вариант 2

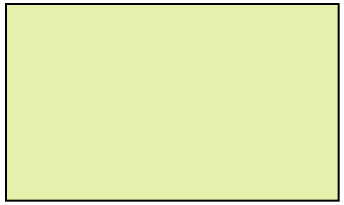

а) одну
б) две
в) не имеет
г) четыре

2) Найдите фигуру, не обладающую центральной симметрией.

Вариант 1

а) 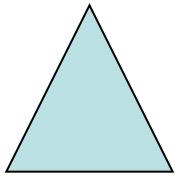

б) 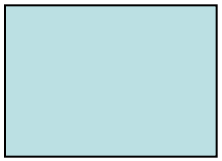

в) 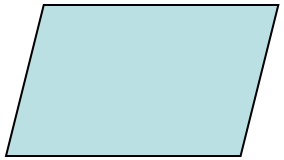

г) 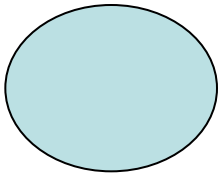

Вариант 2

а) 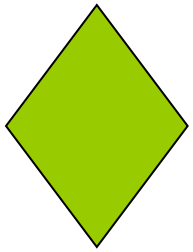

б)

в) 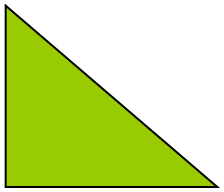

г) 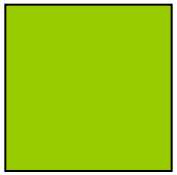

3) Сколько центров симметрии имеет фигура?

Вариант 1

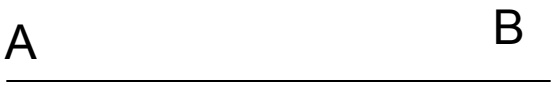

а) один
б) не имеет
в) множество
г) два

Вариант 2

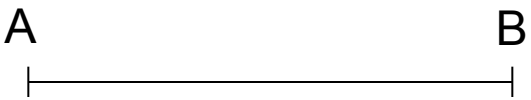

а) один
б) множество
в) не имеет
г) два

4) Найти фигуры, имеющие центр симметрии и осевую симметрию.

Вариант 1

а)

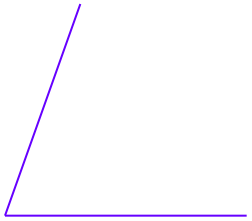

б)

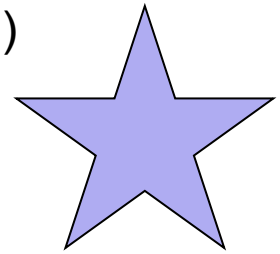

в)

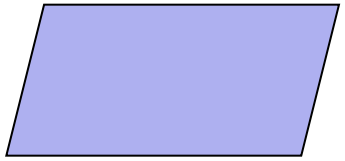

г)

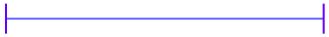

Вариант 2

а)

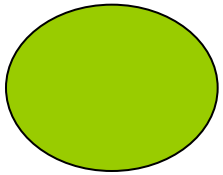

б)

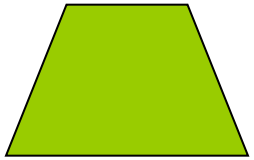

в)

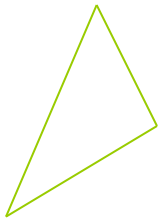

г)

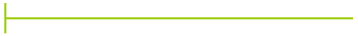

5) Найти объект, обладающий осевой симметрией.

а)

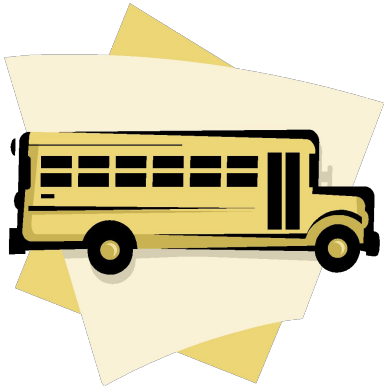

б)

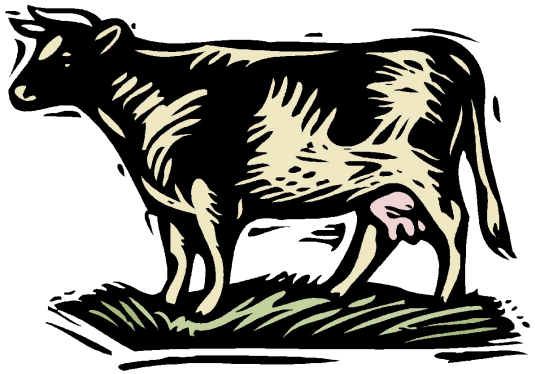

в)

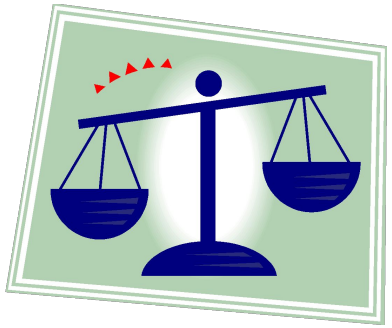

г)

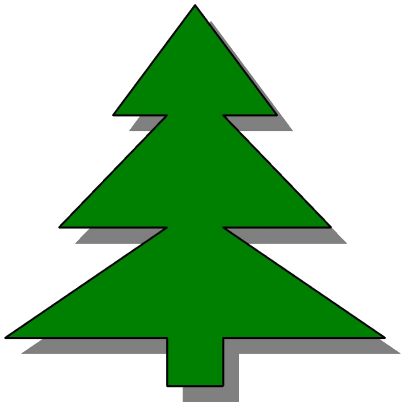

6) Назовите изображение, обладающее центральной симметрией.

а)

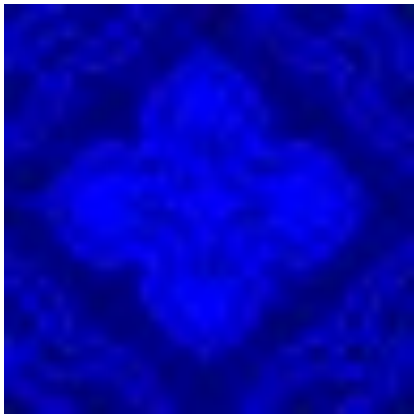

б)

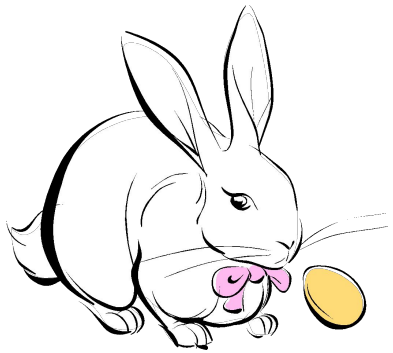

в)

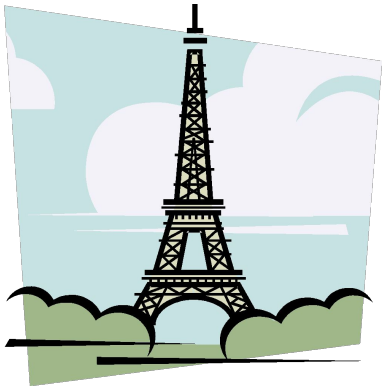

г)

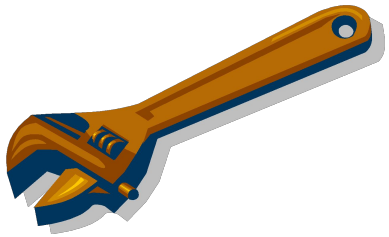

7) Найдите объект, обладающий осевой и центральной симметрией

а)

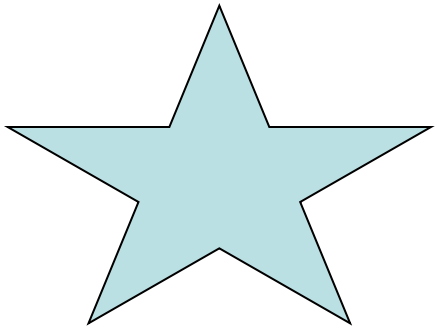

б)

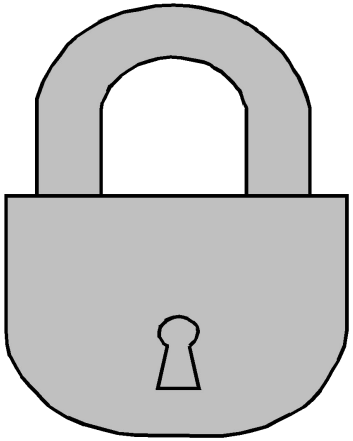

в)

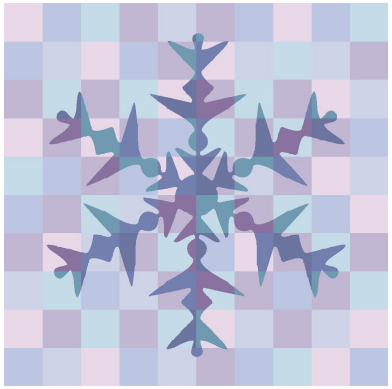

г)

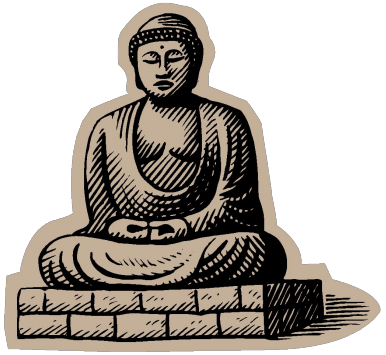