Параллельные прямые

Геометрия-7 класс

Закирова Ф.М.
Р.Ошняковская СШ

Как могут быть расположены две прямые на плоскости?

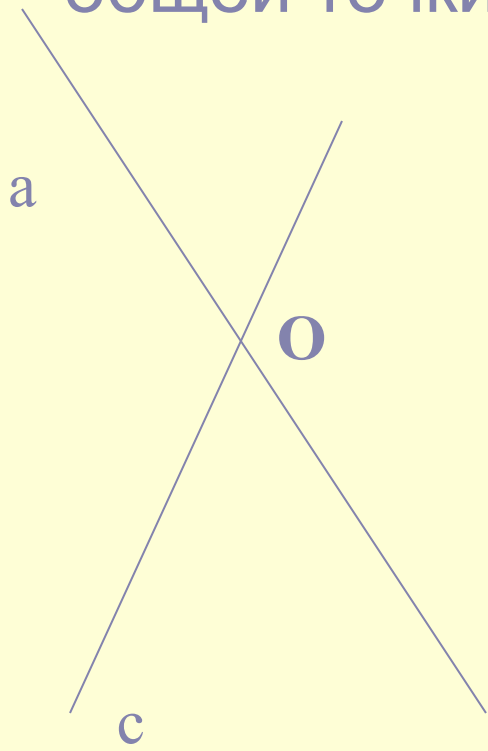

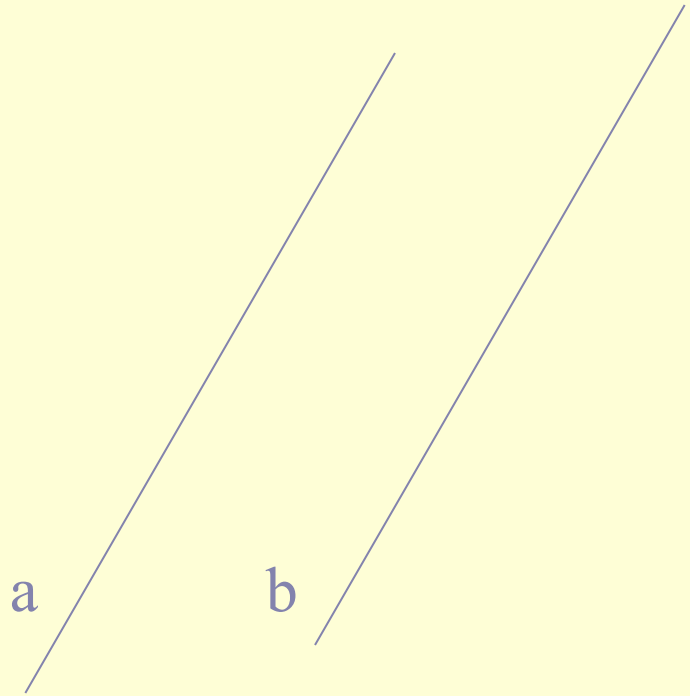

- Две прямые либо имеют одну общую точку, т.е. пересекаются; либо не имеют ни одной общей точки,т.е не пересекаются.

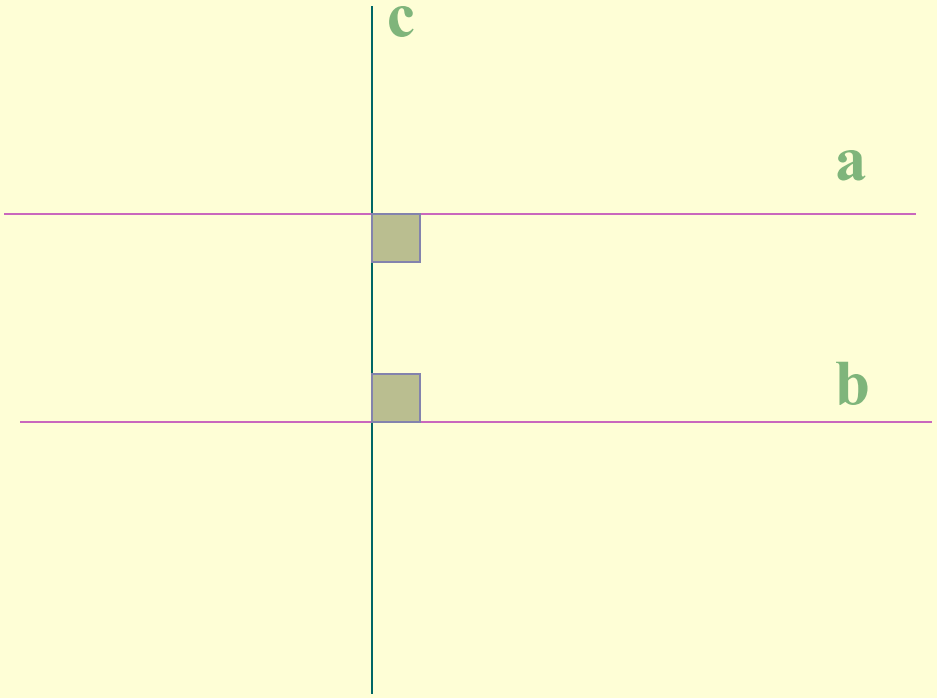

Две прямые на плоскости называются **параллельными**, если они не пересекаются.

Параллельность прямых a и b обозначается **a || b** .

Прямые a и b перпенди-кулярны прямой c . Как они расположены между собой? Сделайте вывод.

Каково взаимное расположение отрезков АВ, СД, МК ?

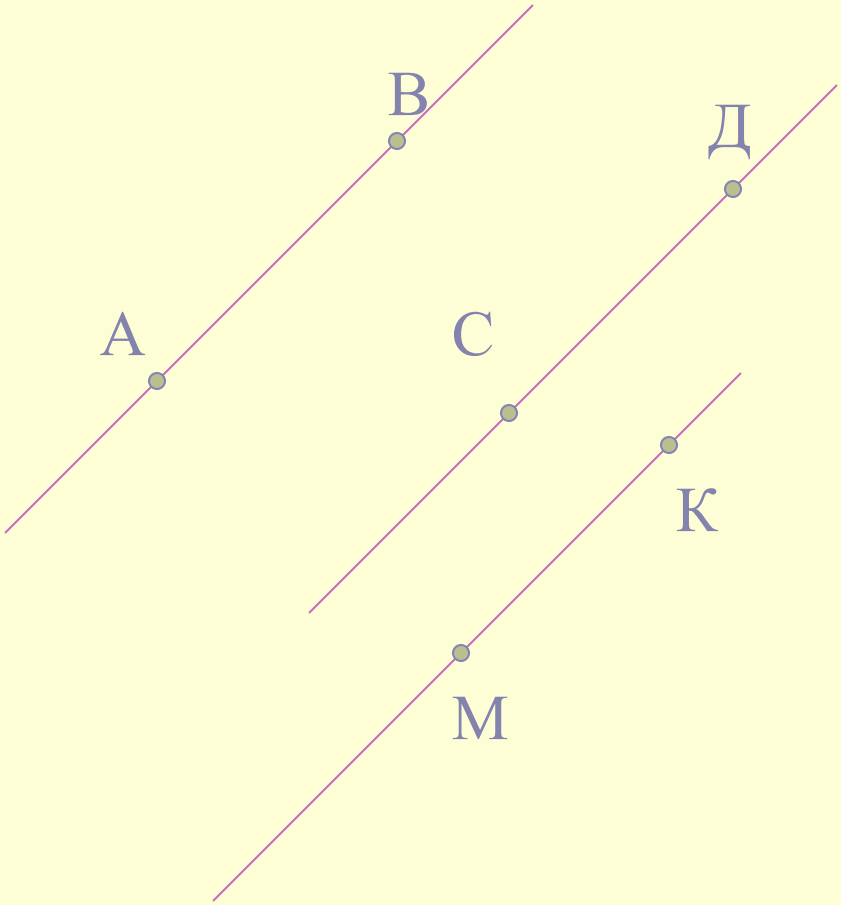

- Дайте определение параллельных отрезков и параллельных лучей.

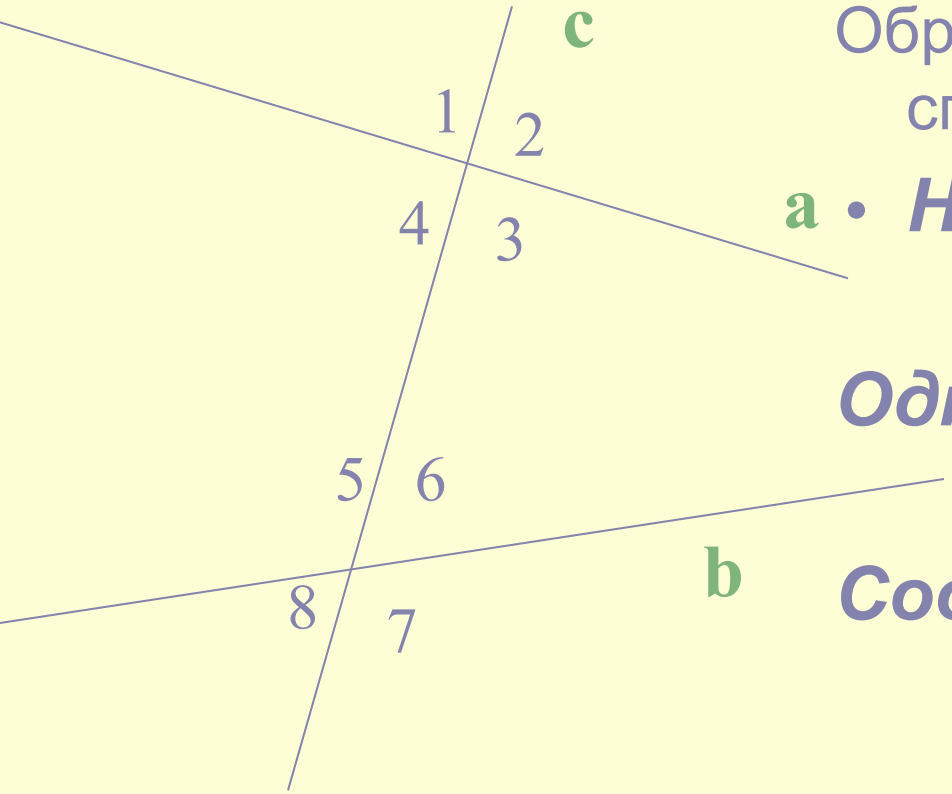

Прямая с называется *секущей* по отношению к прямым a и b , если она пересекает их в двух точках.

Образованные углы имеют специальные названия:

- ***Накрест лежащие углы:***

  3 и 5, 4 и 6;

Односторонние углы:

4 и 5, 3 и 6 ;

Соответственные углы:

1 и 5, 4 и 8 , 2 и 6, 3 и 7.

Признаки параллельности двух прямых:

- 1. Если при пересечении двух прямых секущей накрест лежащие углы равны, то прямые параллельны.
- 2. Если при пересечении двух прямых секущей соответственные углы равны, то прямые параллельны.
- 3. Если при пересечении двух прямых секущей сумма односторонних углов равна 180°, то прямые параллельны.

КОНЕЦ