Параллельные прямые

Признаки параллельности прямых

900igr.net

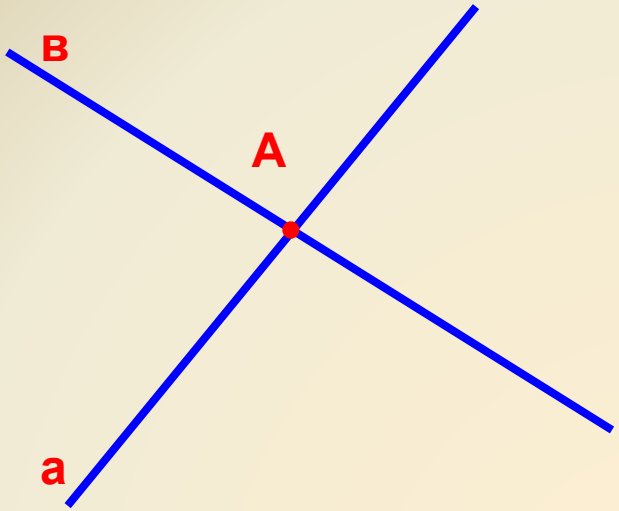

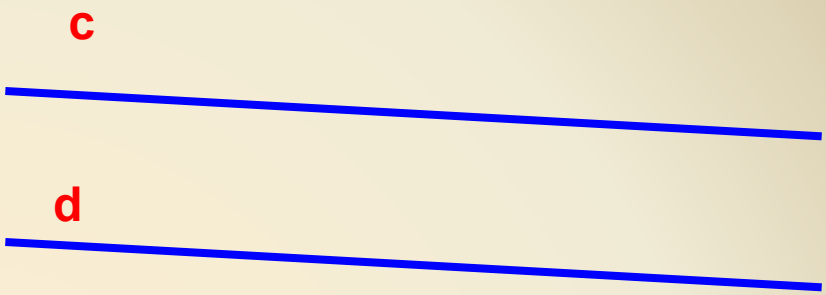

Две прямые имеют одну общую точку, то есть пересекаются

***а* ∩ *в* в точке А**

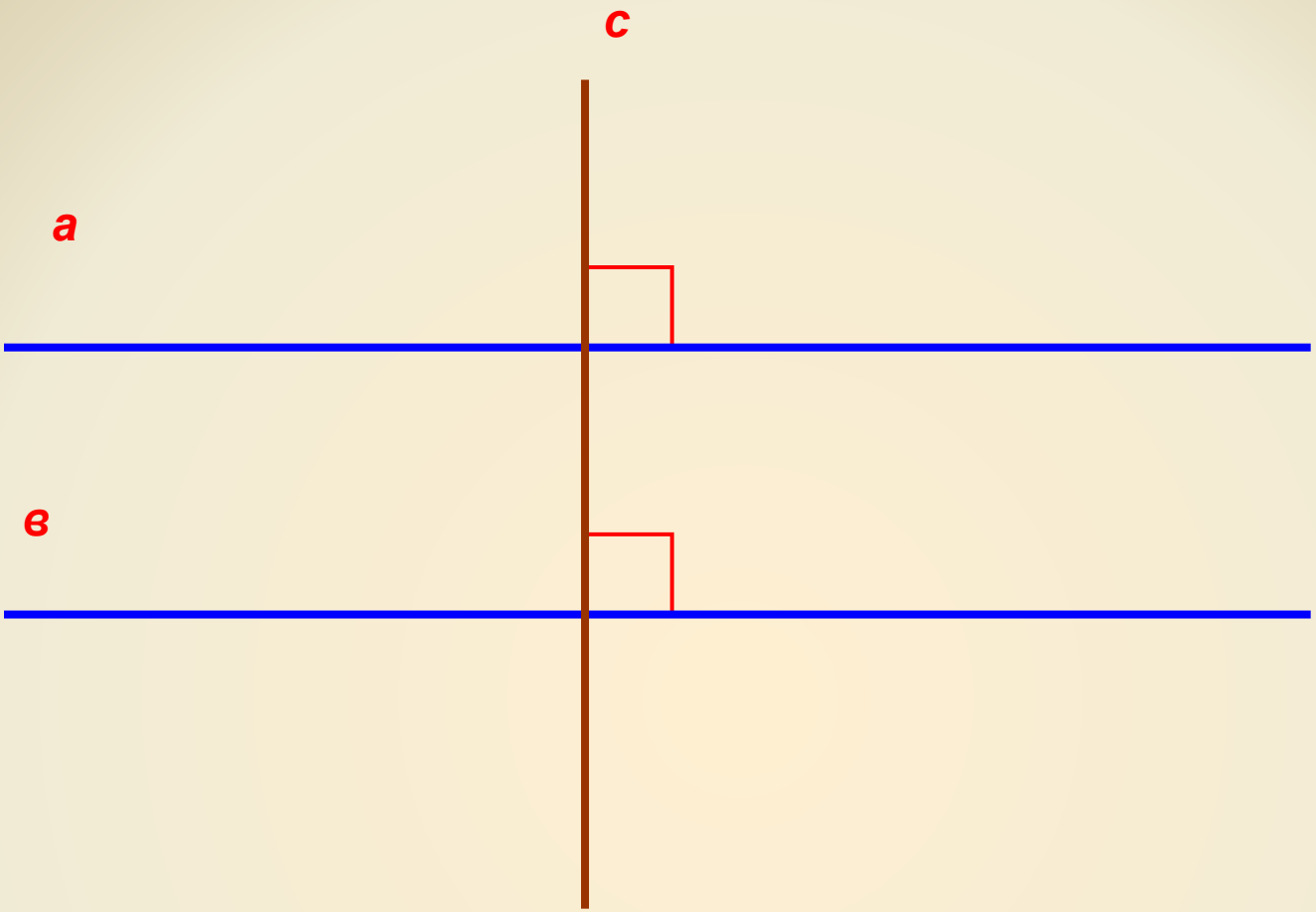

<u>Определение:</u> Две прямые на плоскости называются параллельными, если они не пересекаются

c // d

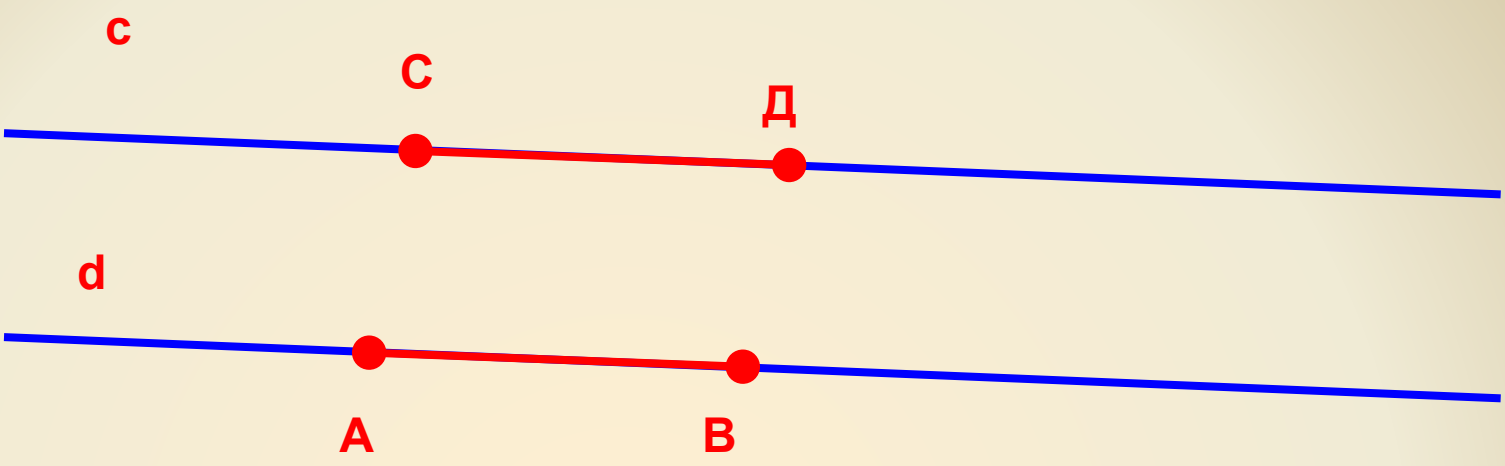

$$\left.\begin{array}{l} a \perp c \\ в \perp c \end{array}\right\} \Rightarrow a \,//\, в$$

c // d

AB // CD

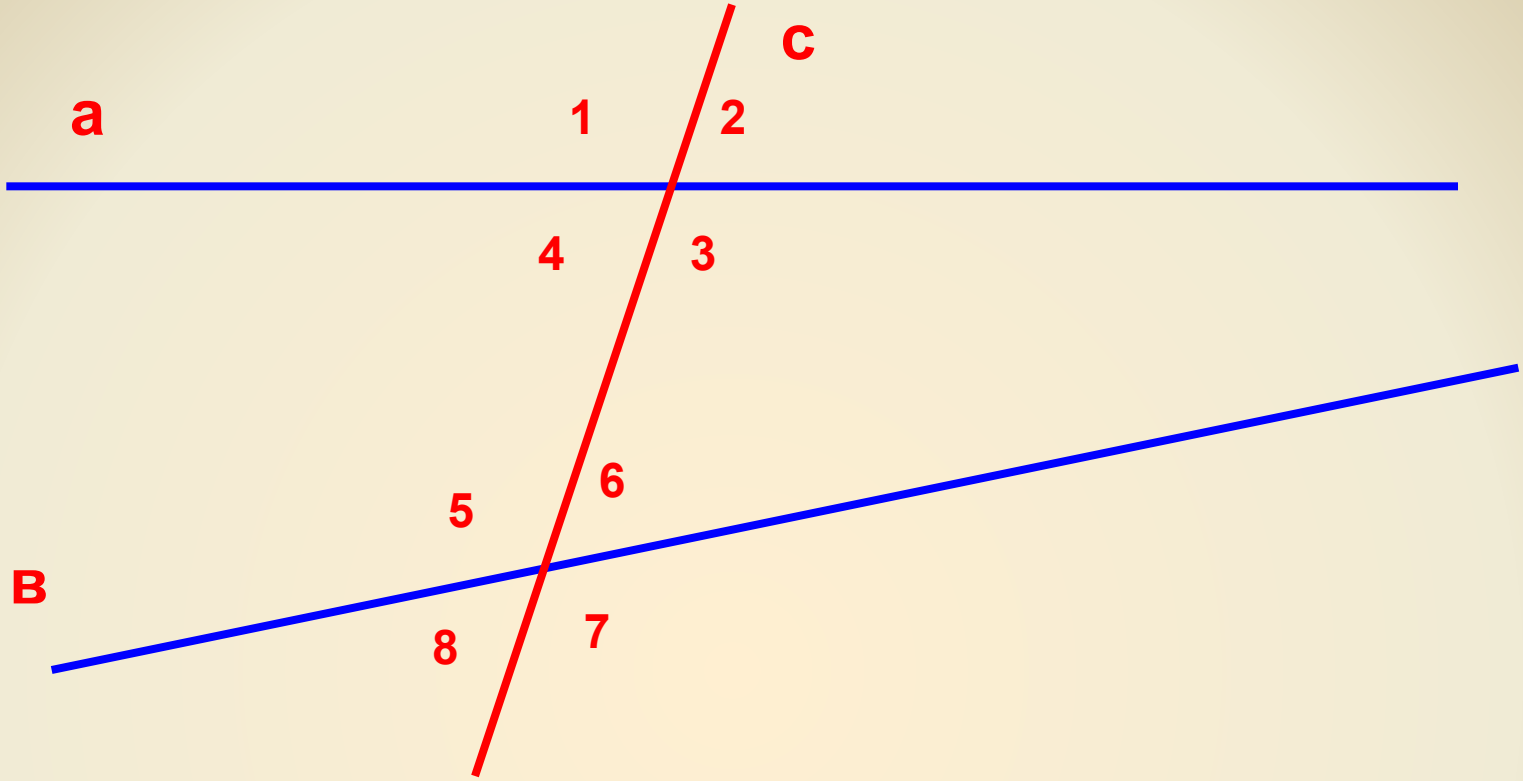

с - секущая

Накрест лежащие углы – **3** и **5**; **4** и **6**.

Односторонние углы – **4** и **5**; **3** и **6**.

Соответственные углы – **1** и **5**; **2** и **6**; **4** и **8**; **3** и **7**.

Признаки параллельности двух прямых

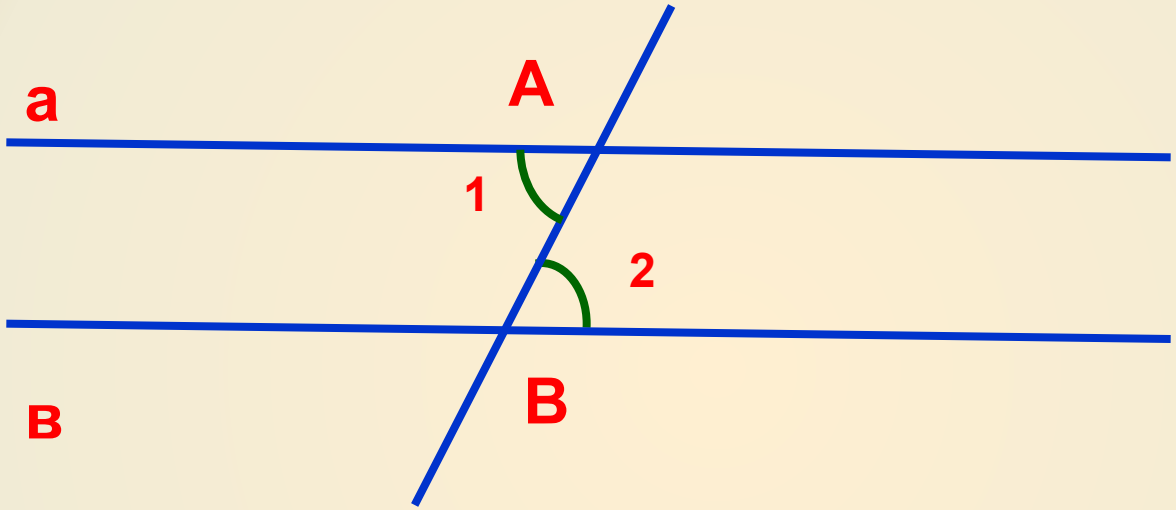

Теорема: Если при пересечении двух прямых секущей накрест лежащие углы равны, то прямые параллельны.

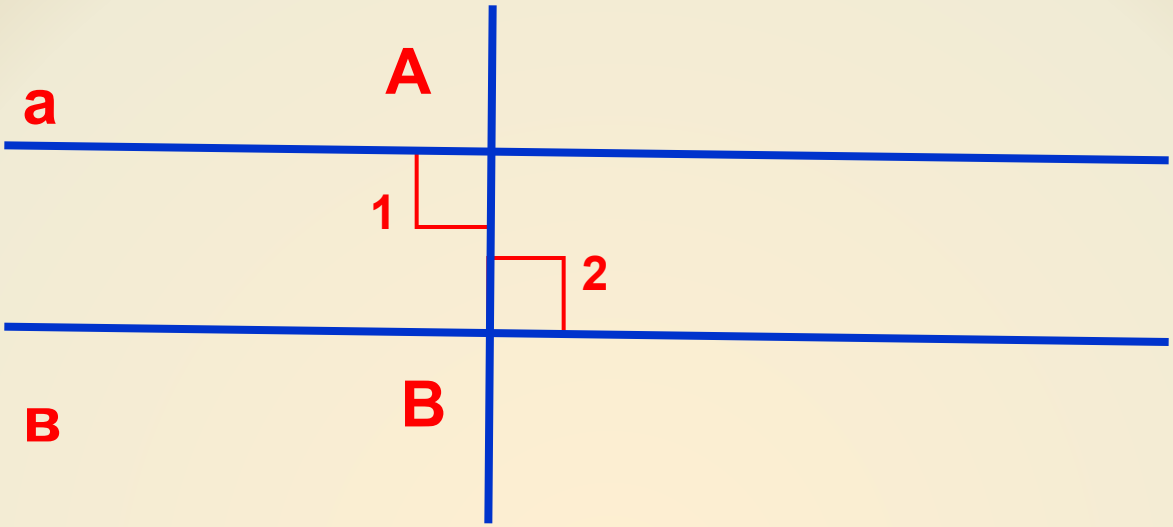

Дано: а, в – прямые, АВ – секущая, ∠1 и ∠2 – накрест лежащие, ∠1=∠2.

Доказать: а // в.

Доказательство: Рассмотрим если $\angle 1 = \angle 2 = 90^0$.

Отсюда следует, ***а*** и ***в*** перпендикулярны к прямой АВ и, следовательно, параллельны.

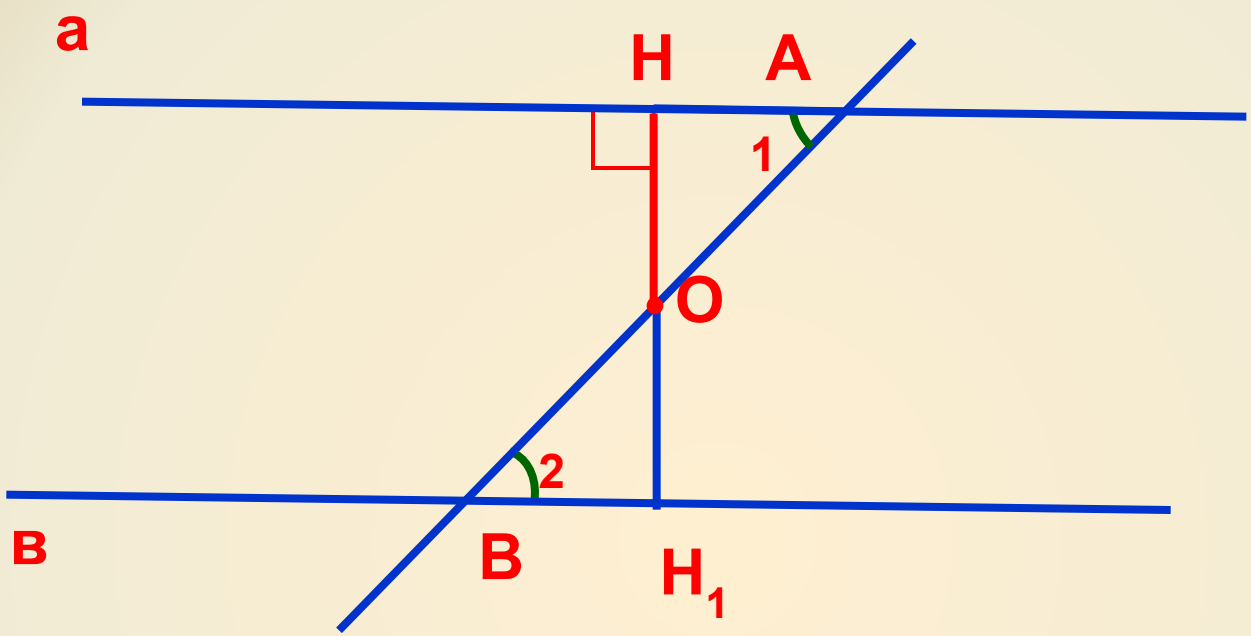

$\angle 1 = \angle 2$ – не прямые.

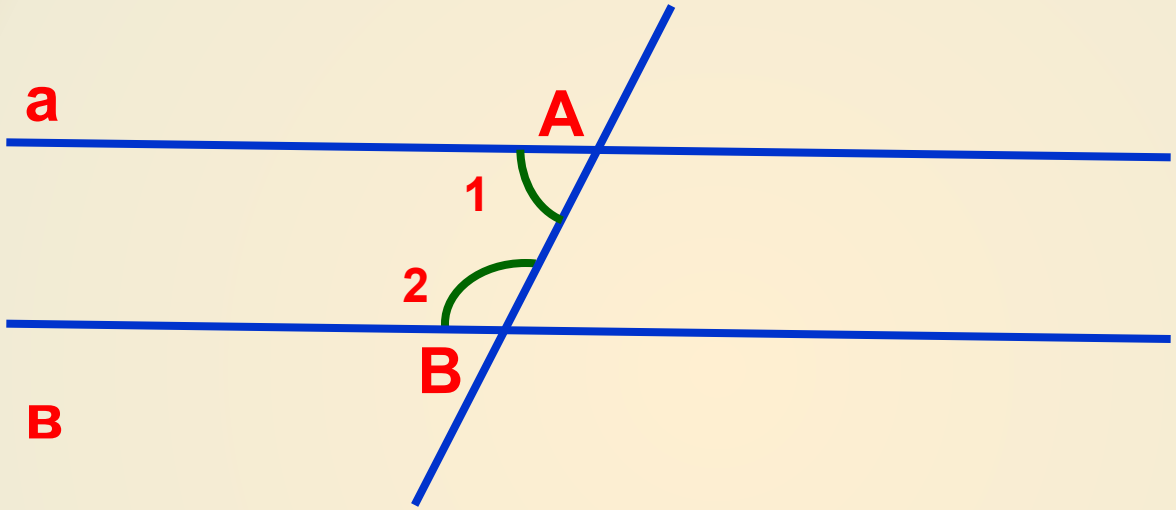

Теорема: Если при пересечении двух прямых секущей сумма односторонних углов равна 180^0, то прямые параллельны.

Дано: а, в – прямые, АВ – секущая,
$\angle 1$ и $\angle 2$ – односторонние, $\angle 1 + \angle 2 = 180^0$.

Доказать: а // в.

Доказательство:

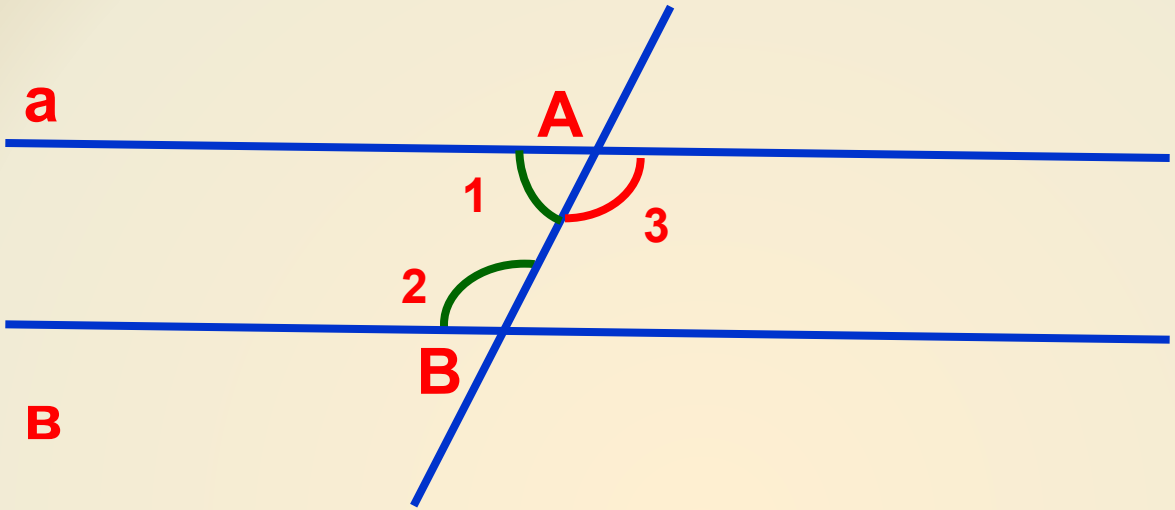

$\angle 1+\angle 3=180^0$ – сумма смежных углов.

$\angle 1+\angle 2=180^0$ – по условию теоремы.

$\Rightarrow$ $\angle 2=\angle 3$ – накрест лежащие.

Так как $\angle 2=\angle 3$ – по выше доказанной теореме (Если при пересечении двух прямых секущей накрест лежащие углы равны, то прямые параллельны.) следует, что а//в.

ч.т.д.

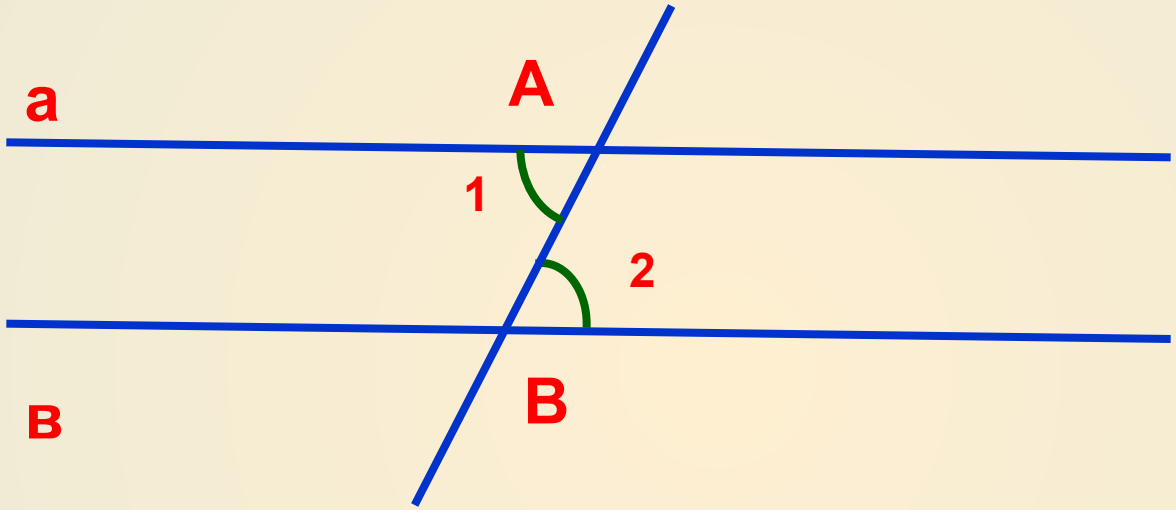

Теорема: Если при пересечении двух прямых секущей соответственные углы равны, то прямые параллельны.

Дано: а, в – прямые, АВ – секущая, $\angle 1$ и $\angle 2$ – соответственные, $\angle 1 = \angle 2$.

Доказать: а // в.

Доказательство:

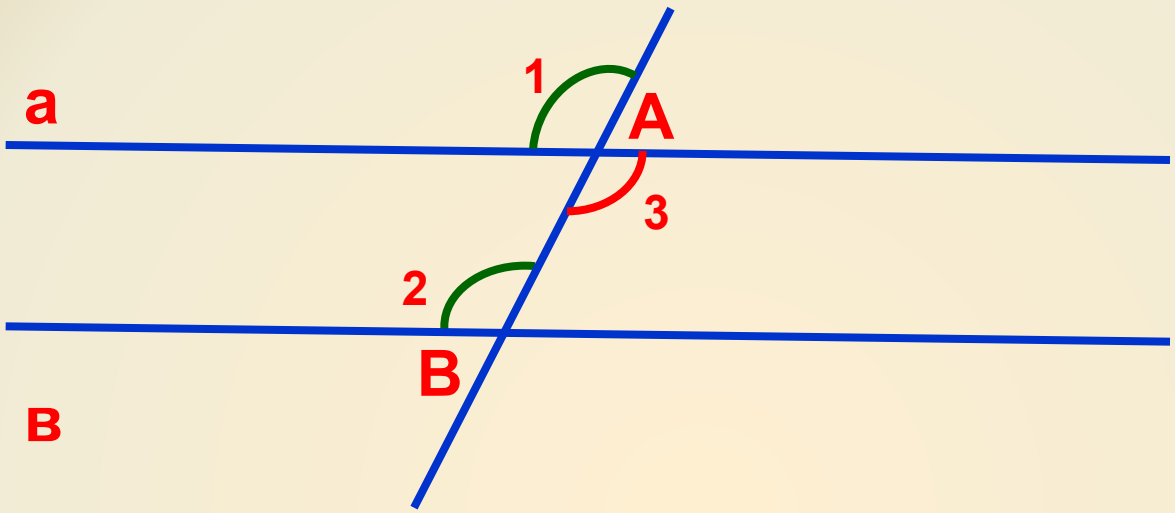

$\angle 1 = \angle 3$ – вертикальные углы.

$\angle 1 = \angle 2$ – по условию теоремы.

$\Rightarrow$ $\angle 2 = \angle 3$ – накрест лежащие.

Так как $\angle 2 = \angle 3$ – по выше доказанной теореме (Если при пересечении двух прямых секущей накрест лежащие углы равны, то прямые параллельны.) следует, что а//в.

ч.т.д.