Площадь фигуры

Старая сказка на новый лад

Сказка - умница и прелесть,
с нами рядышком живёт..

"Десять прыжков Удава"

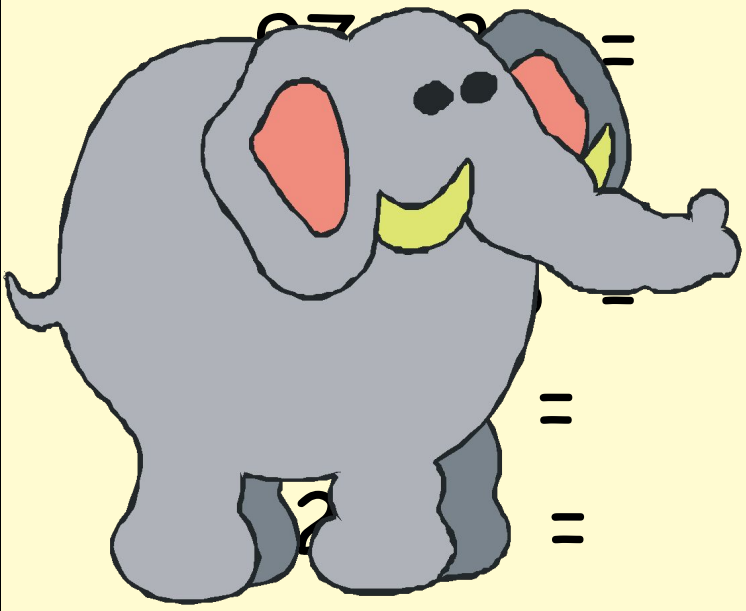

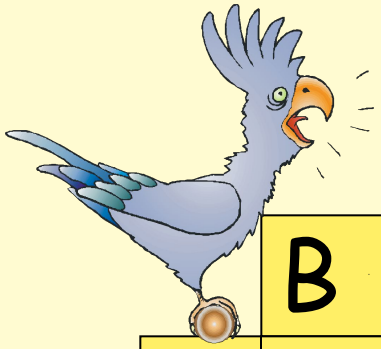

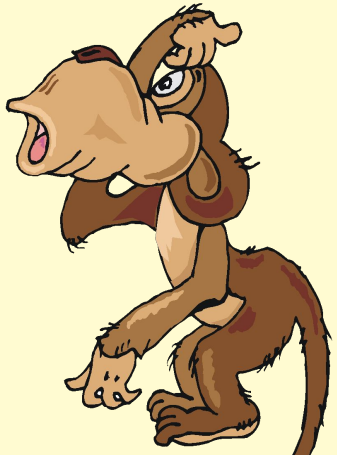

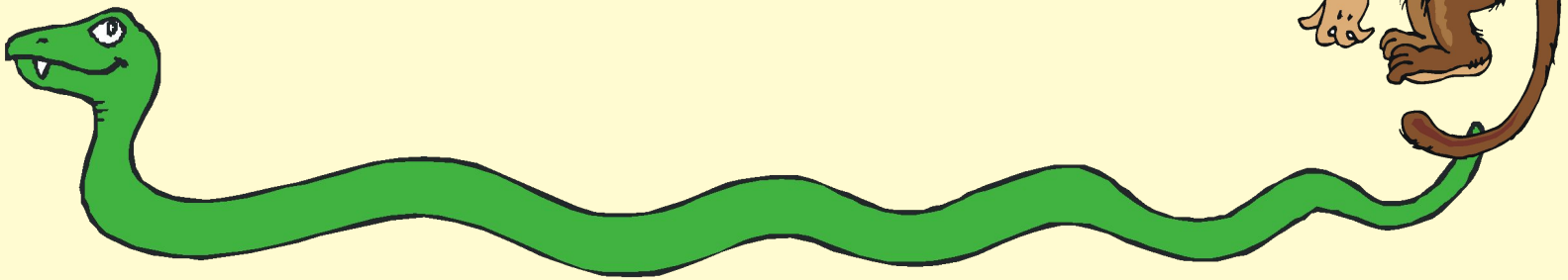

	В	О	С	Е	М	Ь
Ш	Е	С	Т	Ь	
П	Я	Т	Ь		
	С	Е	М	Ь	
	Т	Р	И		

Что бы это значило?

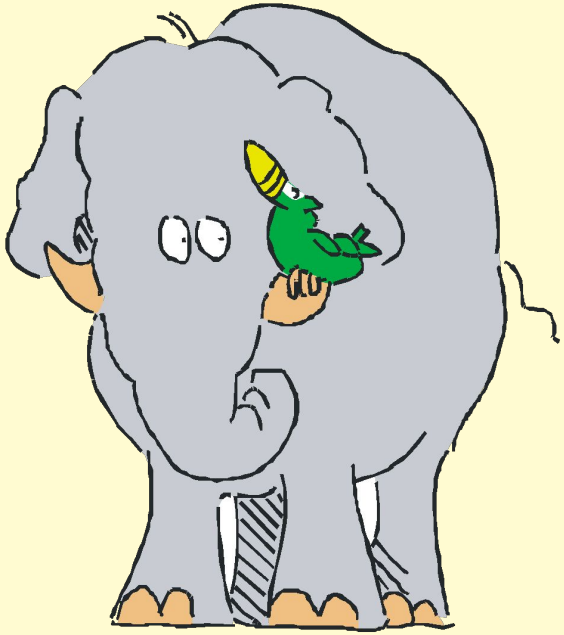

- 38 попугаев
- 5 мартышек
- 2 слоненка

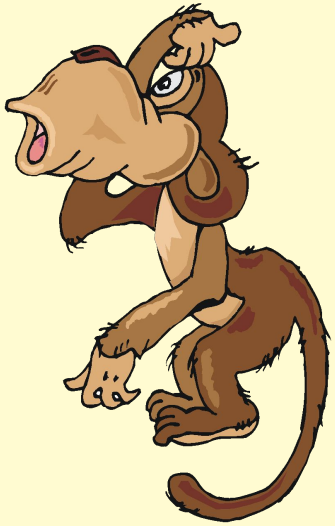

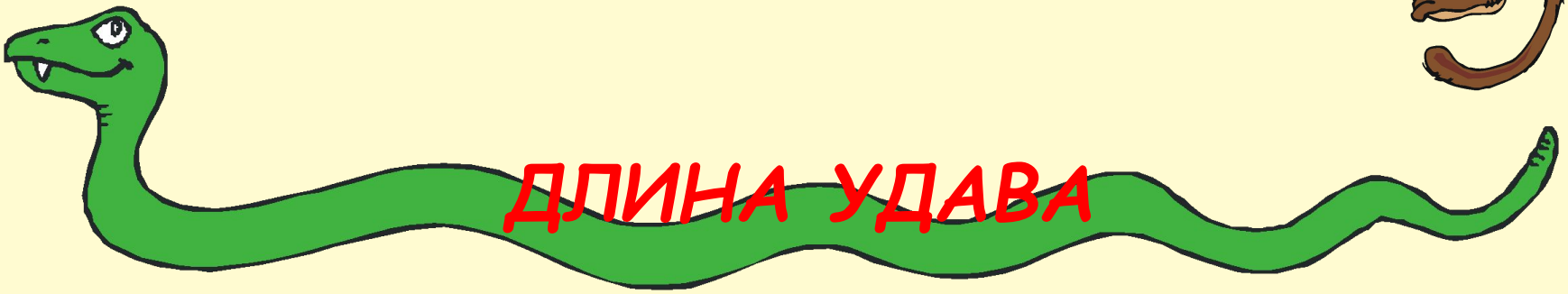

Во сколько раз больше попугаев, чем слонов

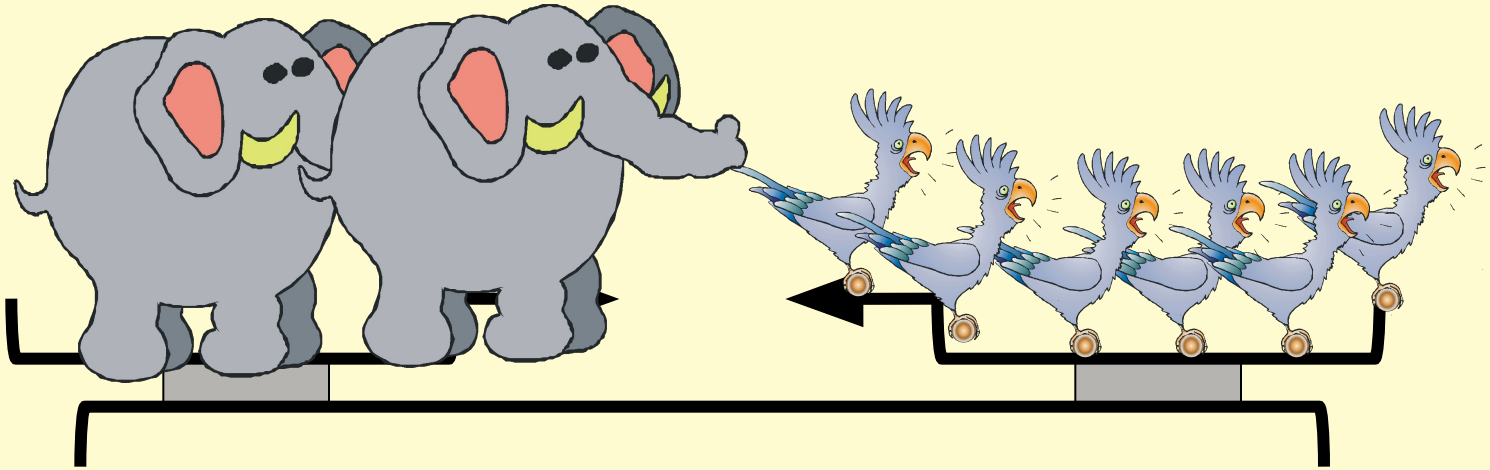

3

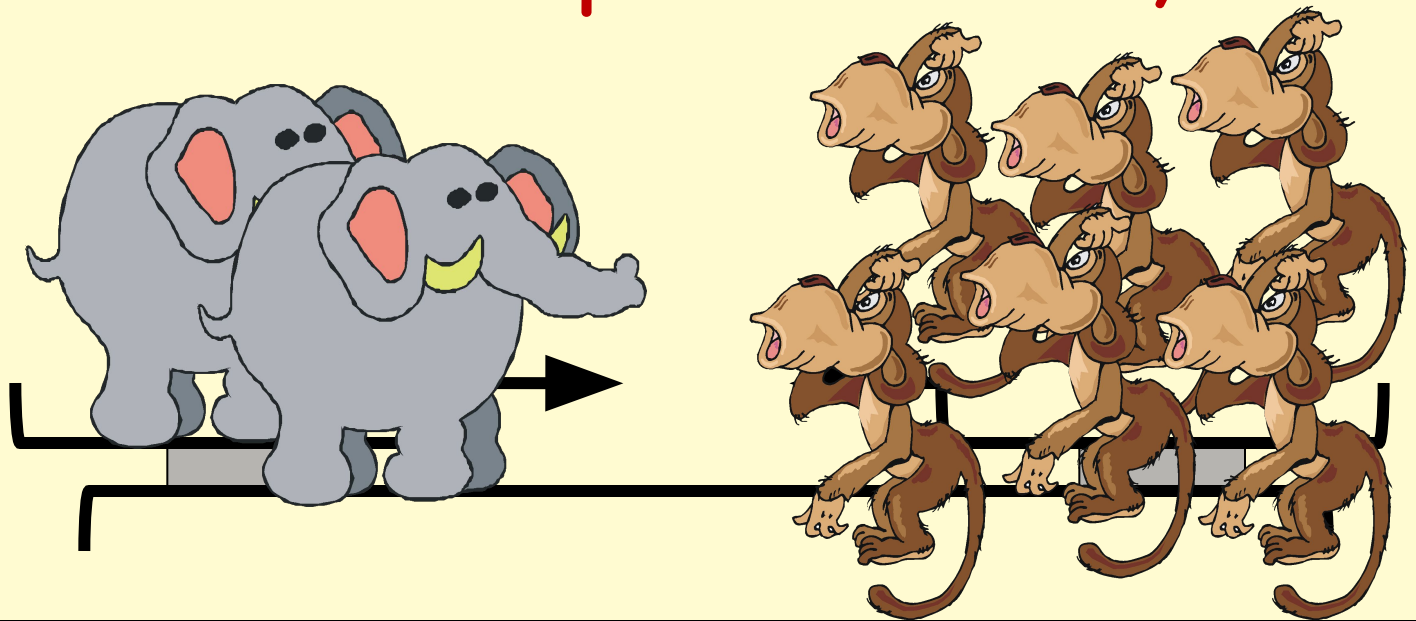

На сколько мартышек больше, чем слонов

4

Повторяем то, что знаем

- Назовите одним словом: *длина, масса, объем ....*
- Какие еще величины вы можете назвать?
- Что значит измерить величину?
- Как зависит результат измерения от мерки?

Сколько раз уместится мерка?

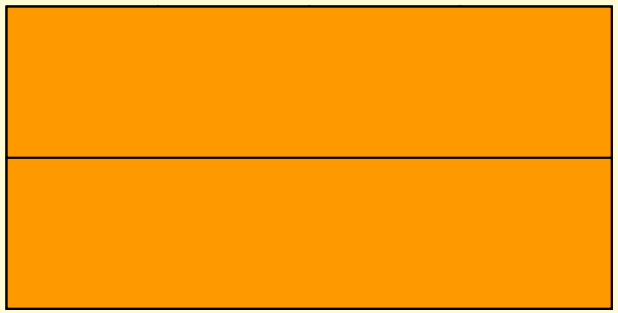

k

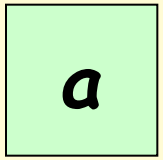

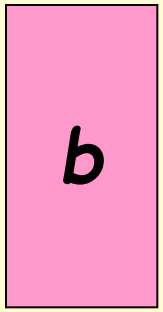

a

k = 8 a

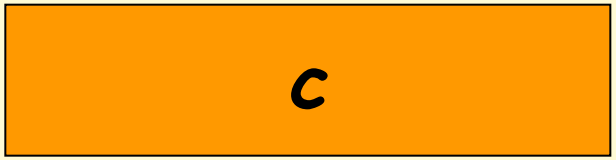

b

k = 4 b

c

k = 2 c

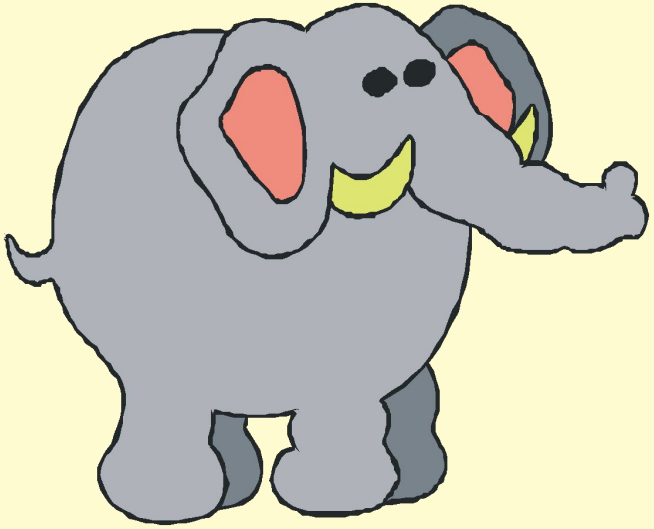

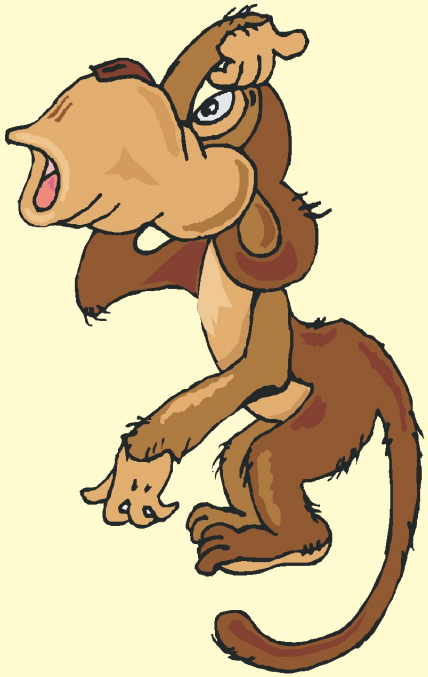

ОБЪЕМ?

А по-моему, это что-то новое...

Что подарить внуку?

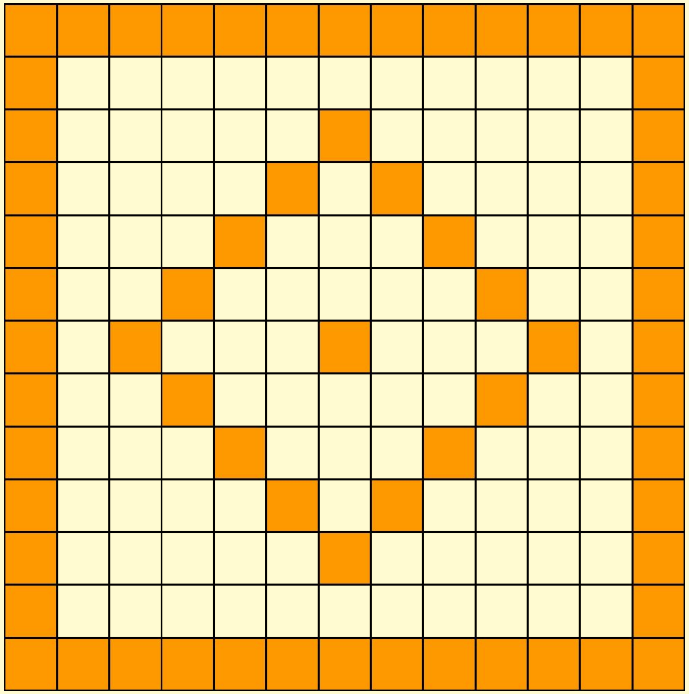

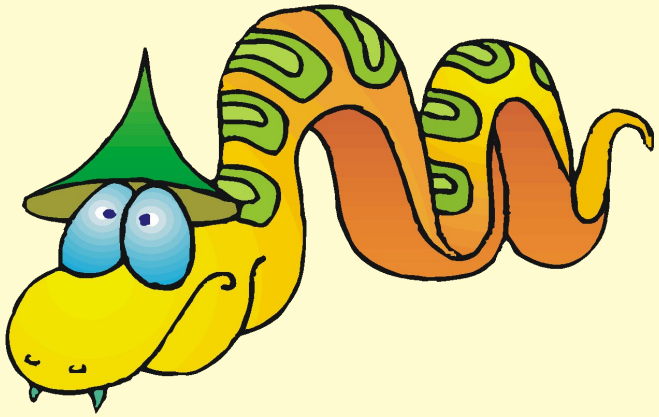

169 клеток

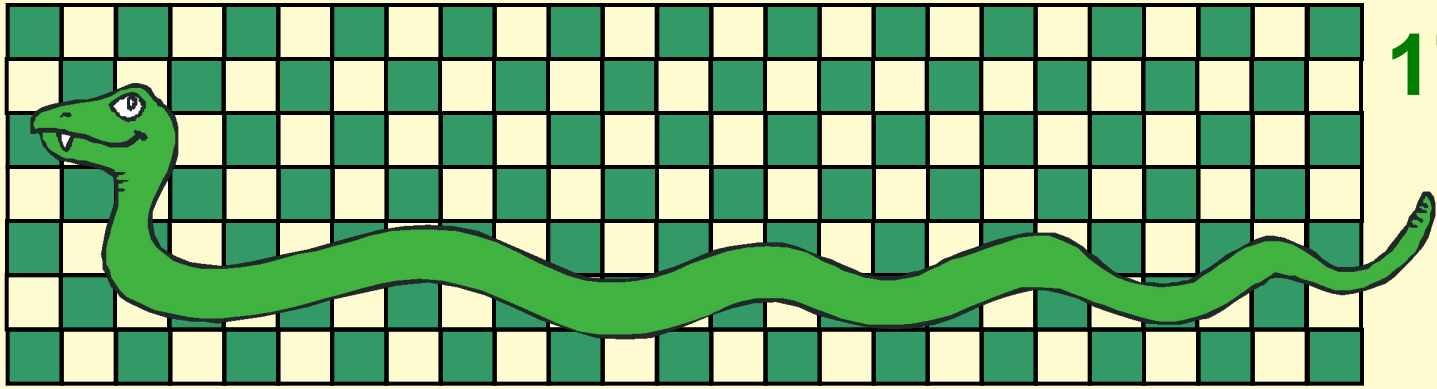

175 клеток

Площадь

- ***Площадь фигуры*** - величина, показывающая сколько места занимает фигура на плоскости.

Сравнение фигур по площади

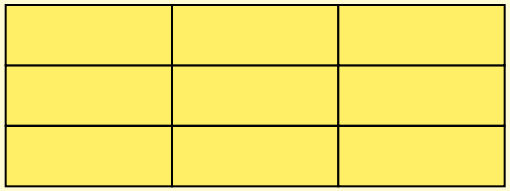

a

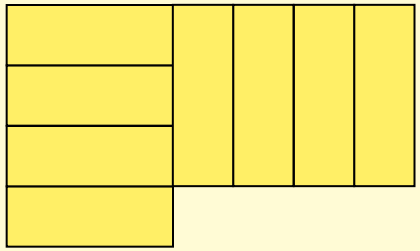

b

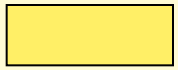

e

a = 9 e, b=8 e => a b >

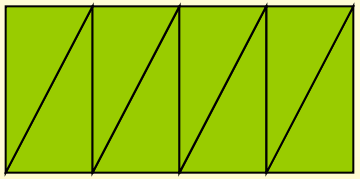

a

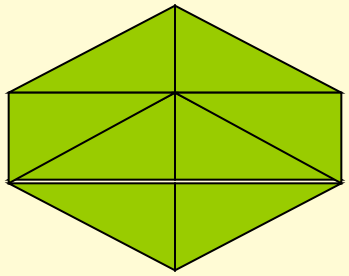

b

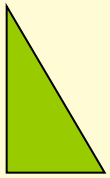

e

a = 8 e, b= e => 8 a b =

Проверь себя!

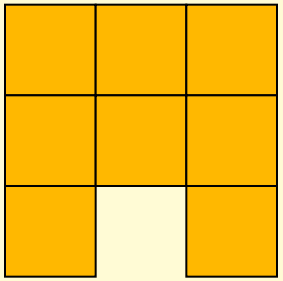

a

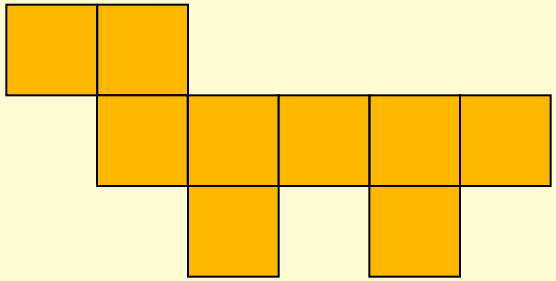

b

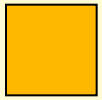

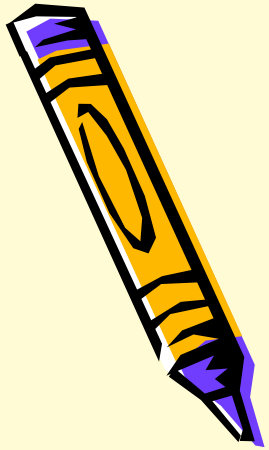

e

a = 8 e, b= 9 e => a > b

При разных мерках

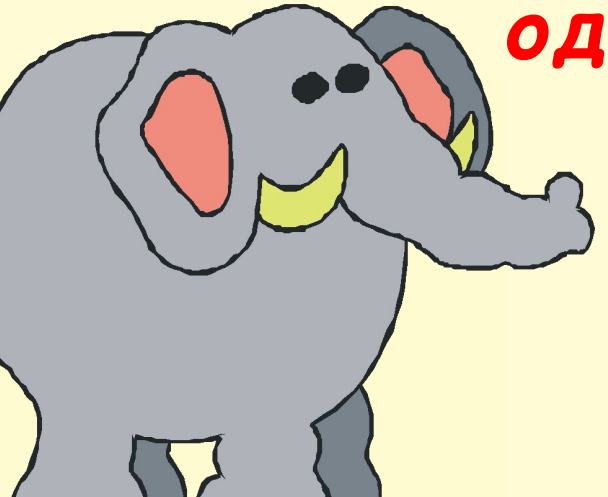

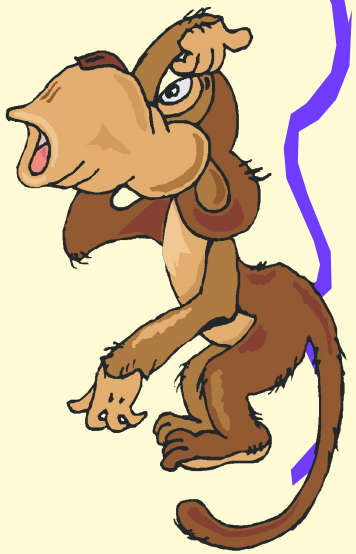

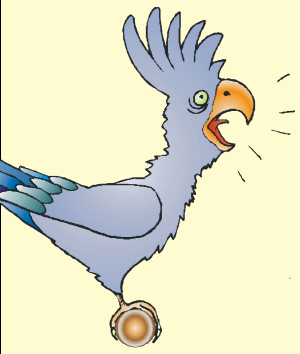

получается разный результат измерения.

Поэтому сравнивать, складывать и вычитать величины можно только тогда, когда они выражены одинаковыми мерками.

Вычисли площадь

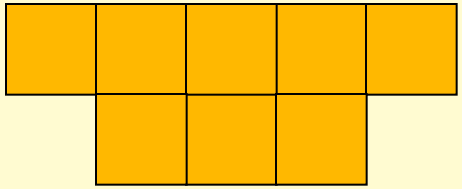

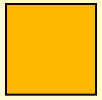

а

• а = 8 см2

1 см2

Вычисли площадь фигуры.

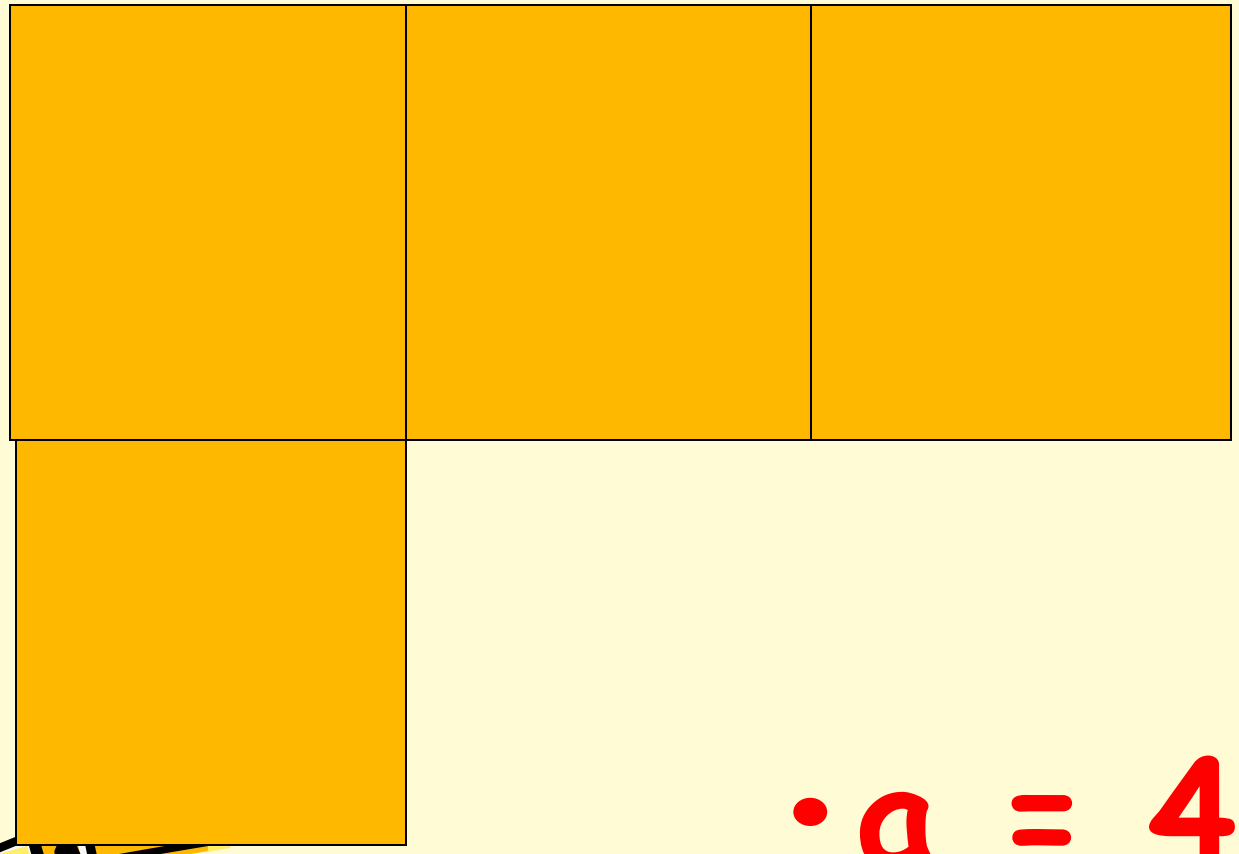

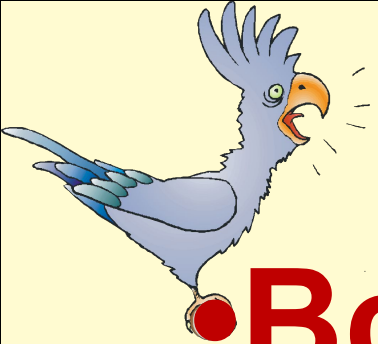

а

• а = 4 м2

- **Вспомним**
- **1 м =10дм,**
- **а сколько дм2 в одном м2**
- **1 $м^2$=100 $дм^2$**

- Большие площади
- на бумаге изображают
- в уменьшенном виде и называют планом