ПЛОЩАДЬ ПРЯМОУГОЛЬНИКА.

ИЗМЕРЕНИЕ ОТРЕЗКОВ

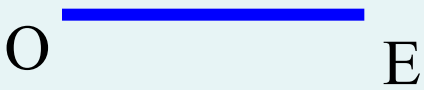

OE = 1

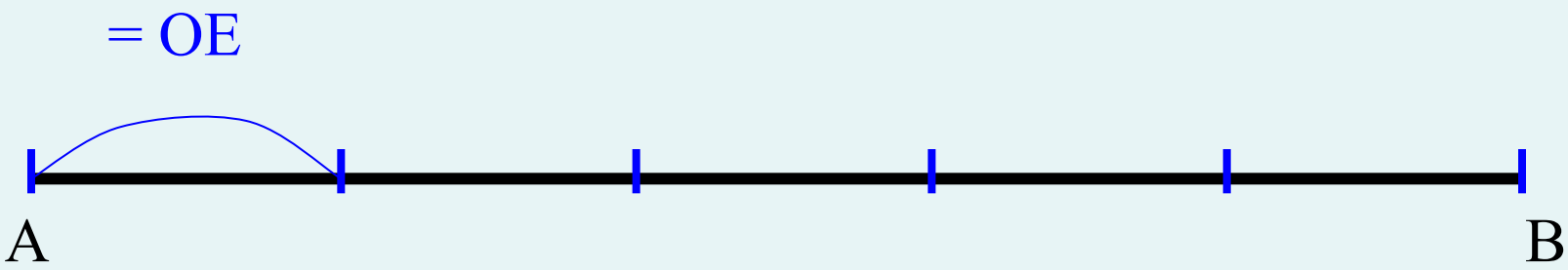

AB = 5

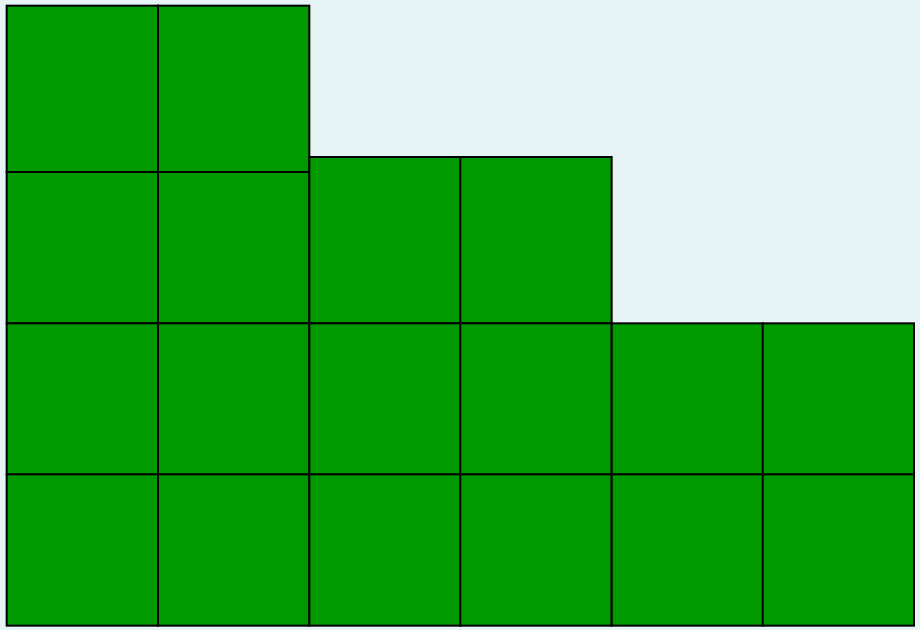

S = 18 кв.ед.

1 кв. ед.

РАВНЫЕ ФИГУРЫ

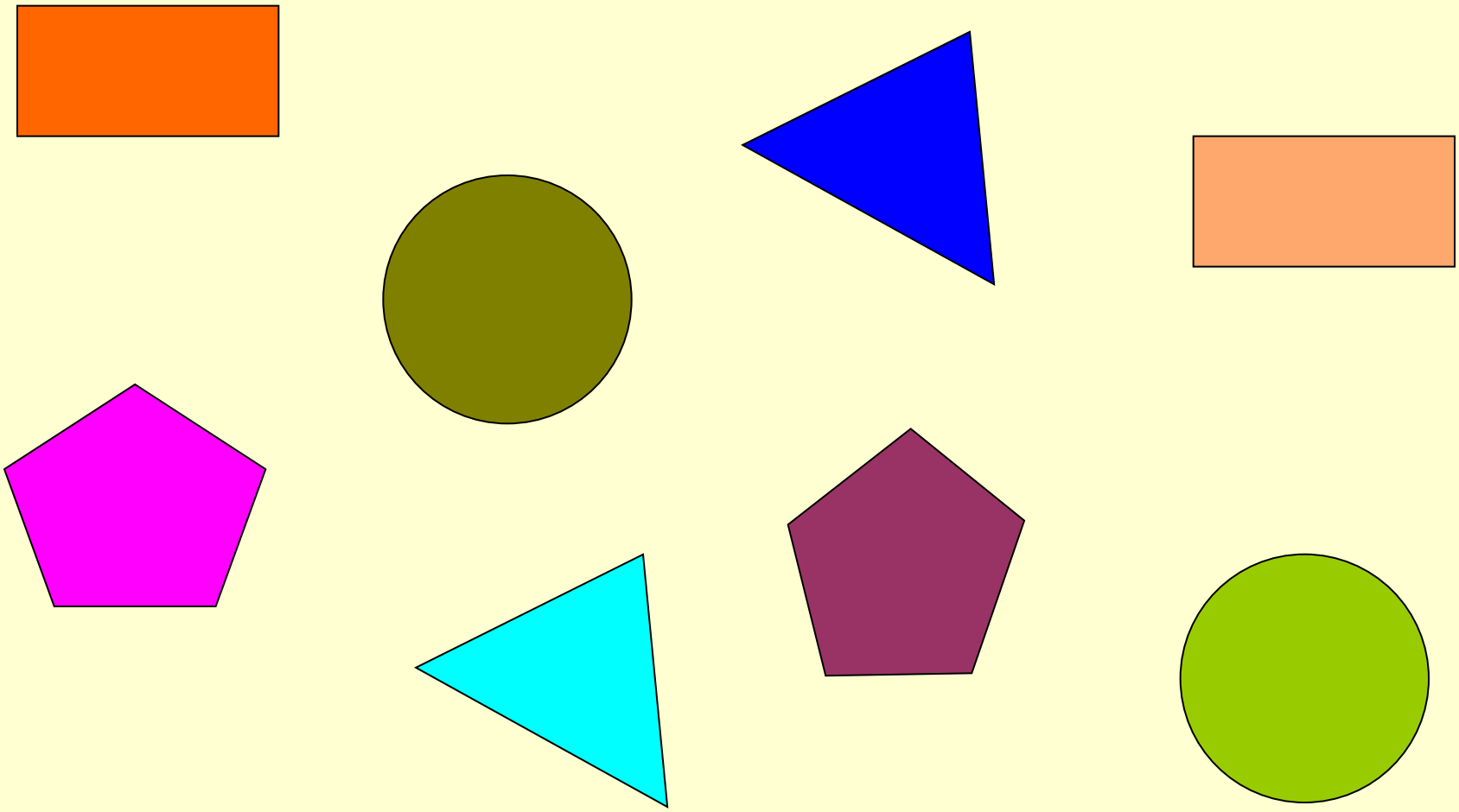

Равные фигуры –

равные площади.

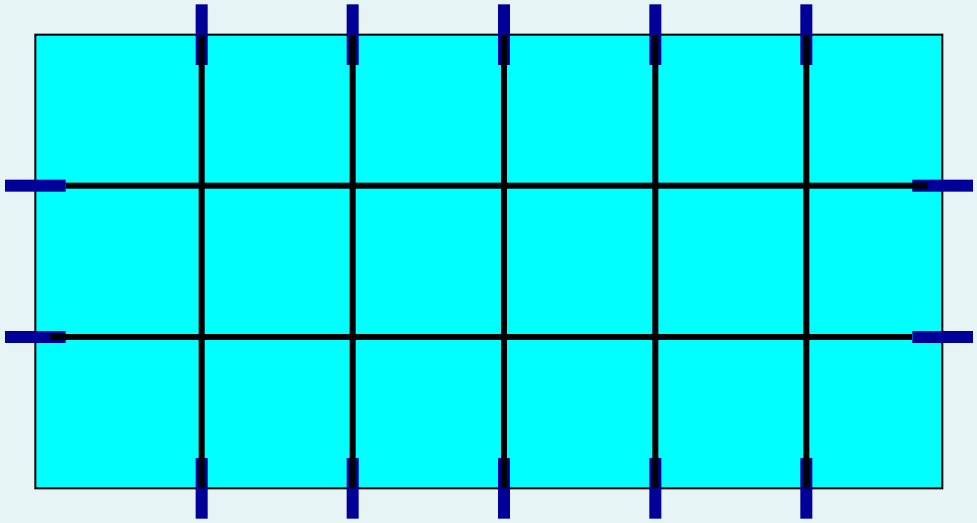

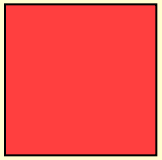

$S = 18$ кв.ед.

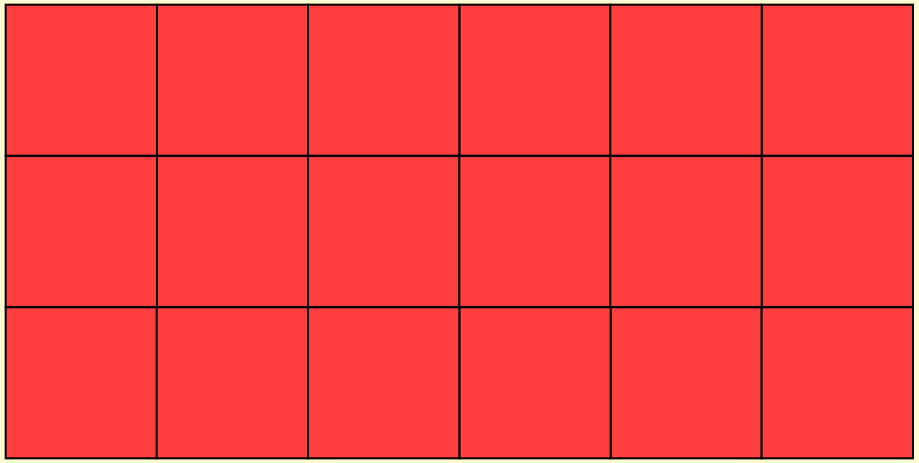

S = 18 кв.ед.

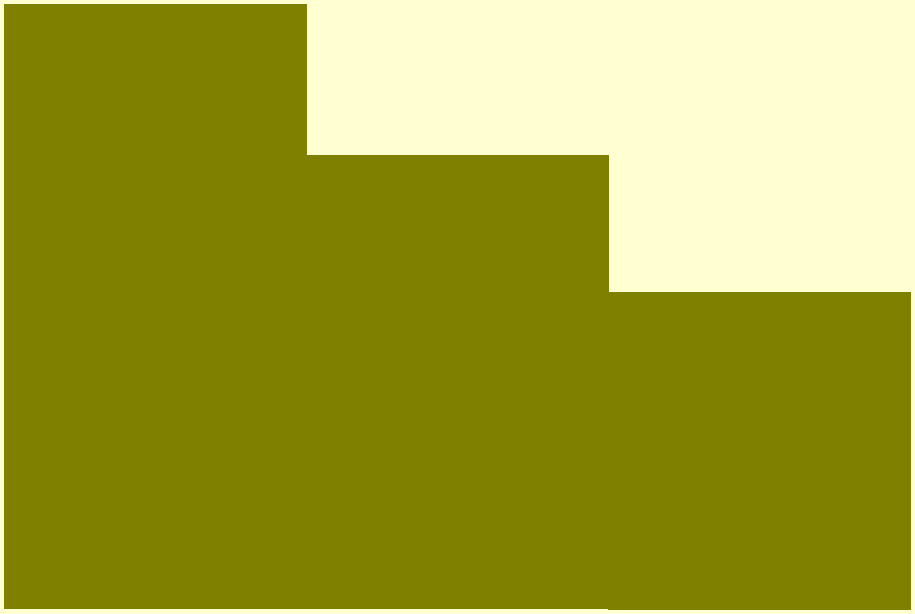

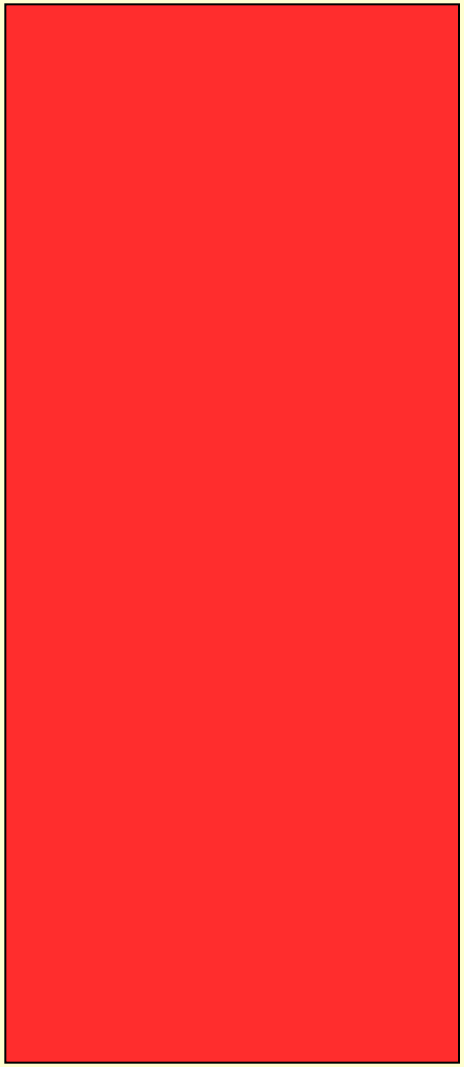

Фигуры, имеющие равную площадь, называются ***равновеликими.***

РАВНОВЕЛИКИЕ ФИГУРЫ

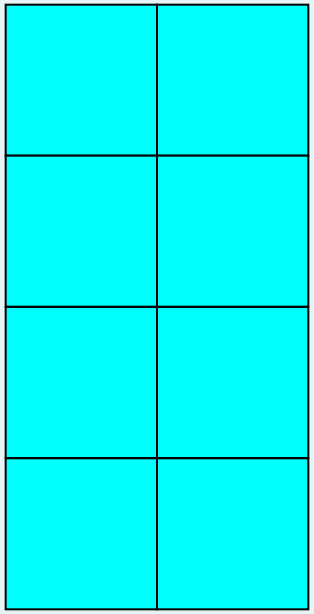

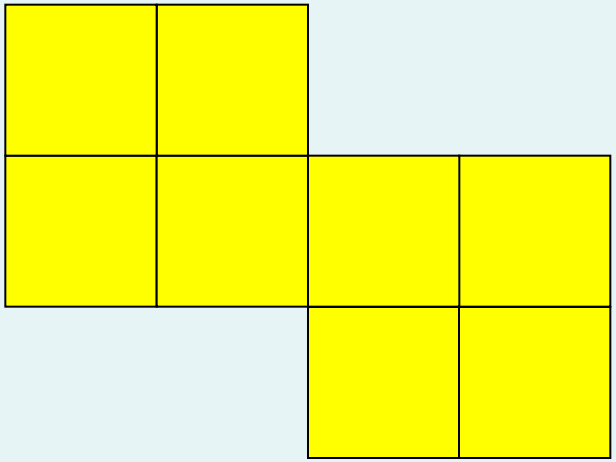

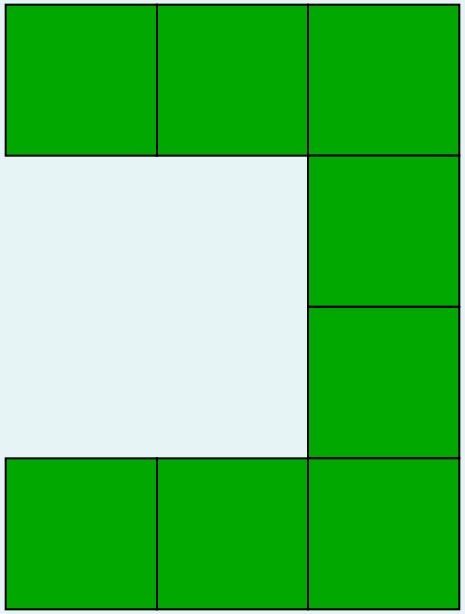

S = 8 кв.ед.

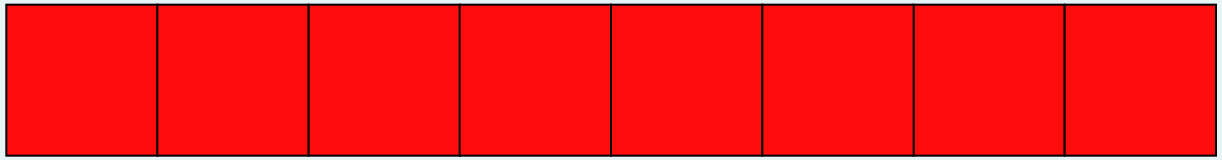

№ прямоугольника	длина	ширина	площадь	
1				
2				
3				
	a	***b***		

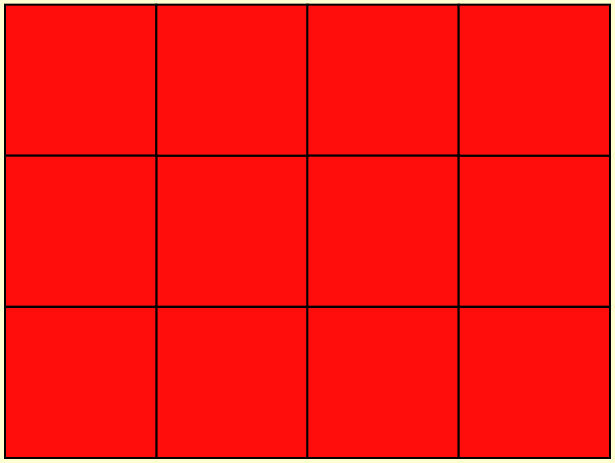

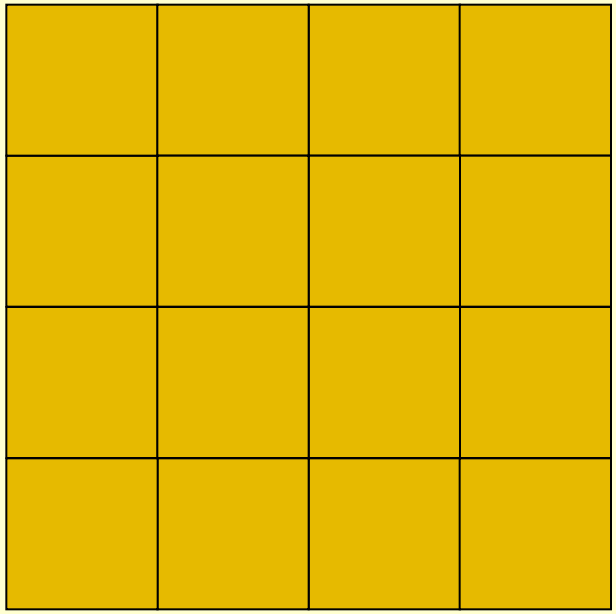

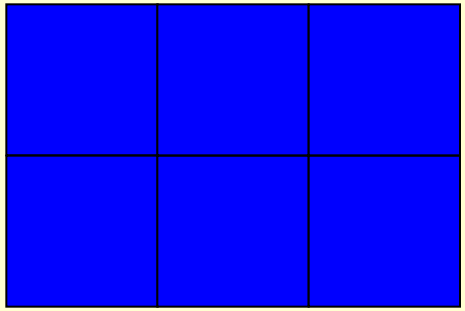

Найдите длины сторон представленных прямоугольников и их площади. Запишите полученные результаты в таблицу.

№ прямоугольника	длина	ширина	площадь	
1	4	3	12	
2	3	2	6	
3	4	4	16	

№ прямоугольника	длина	ширина	площадь	
1	4	3	12	$12 = 4 \cdot 3$
2	3	2	6	$6 = 3 \cdot 2$
3	4	4	16	$16 = 4 \cdot 4$
	a	***b***		

№ прямоугольника	длина	ширина	площадь	
1	4	3	12	$12 = 4 \cdot 3$
2	3	2	6	$6 = 3 \cdot 2$
3	4	4	16	$16 = 4 \cdot 4$
	a	b	$S = a \cdot b$	

$$S = a \cdot b$$

Формула площади прямоугольника

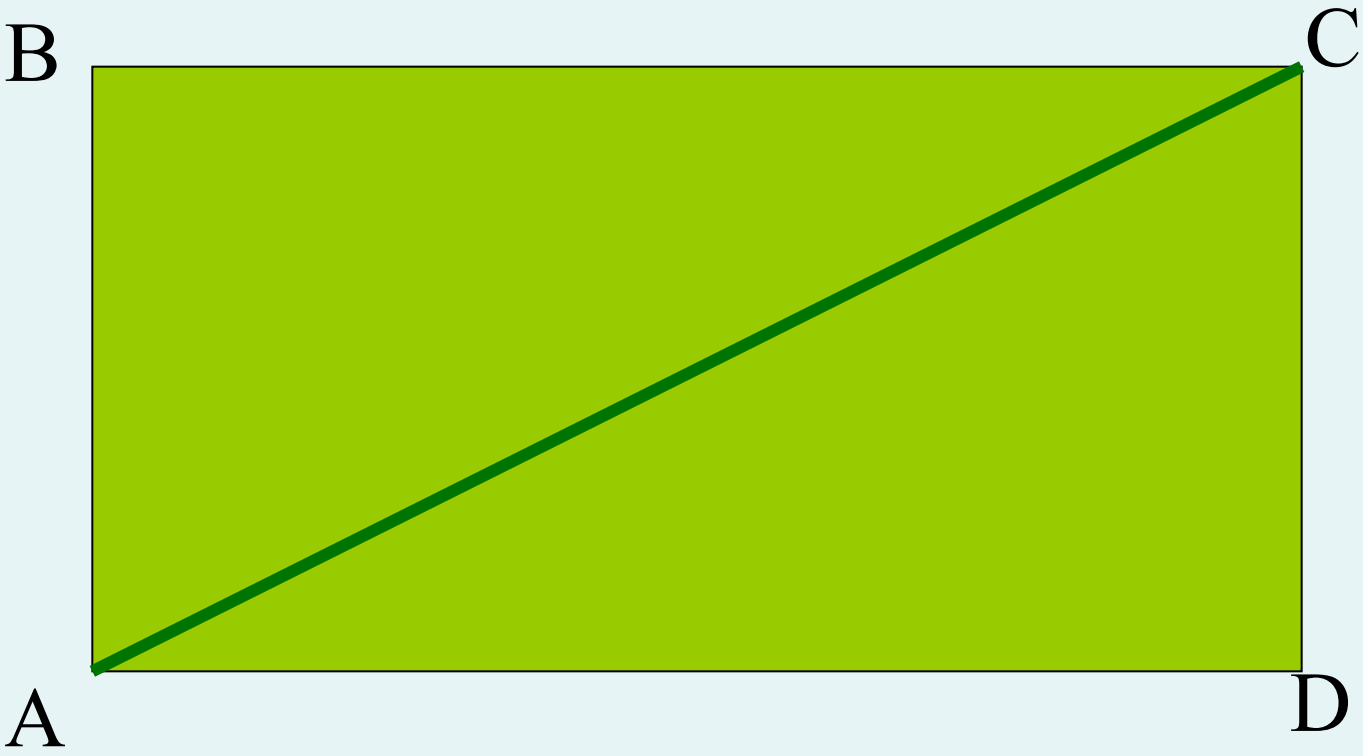
B
C
A
D

$$S_{\triangle} = S_{\square} : 2$$

Согласны ли вы, что…

1. Равные фигуры имеют равные площади
2. Неравные фигуры имеют различные площади
3. Если фигуры равновеликие, то они равны
4. Если фигура состоит из двух частей, чтобы найти площадь всей фигуры, нужно сложить площади частей