Геометрия.
Подобие фигур вокруг нас.

Презентацию подготовила
ученица 8 «Б» класса
Ершова Дарья
Учитель Ковальчук Л.Л.

900igr.net

Подобные треугольники. Какие треугольники называются подобными?

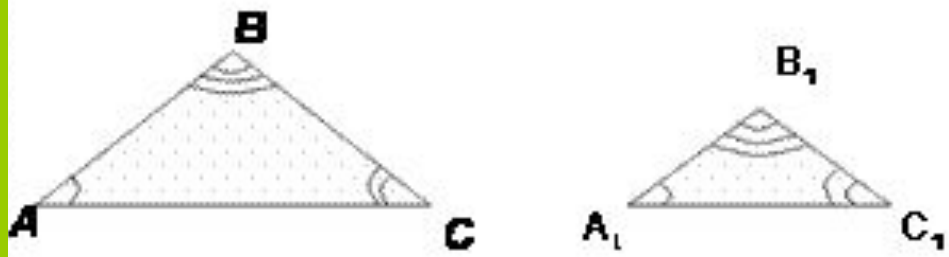

- **Определение:** Два треугольника называются подобными, если их углы соответственно равны и стороны одного треугольника пропорциональны сходственными сторонами другого треугольника.

$$\Delta ABC \sim \Delta A_1B_1C_1$$

1. $\angle A = \angle A_1, \angle B = \angle B_1, \angle C = \angle C_1$
2. $$\frac{AB}{A_1B_1} = \frac{BC}{B_1C_1} = \frac{CA}{C_1A_1} = k$$

k – коэффициент подобия

Подобие плоских фигур

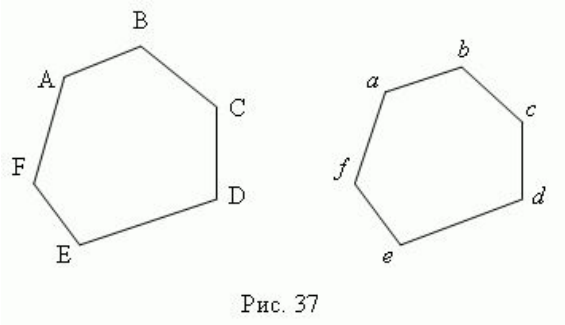

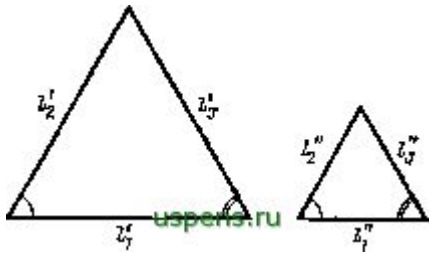

- Если изменить (увеличить или уменьшить) все размеры плоской фигуры в одно и то же число раз (*отношение подобия*), то старая и новая фигуры называются *подобными.* Например, картина и её фотография – это подобные фигуры

Подобие в нашей жизни

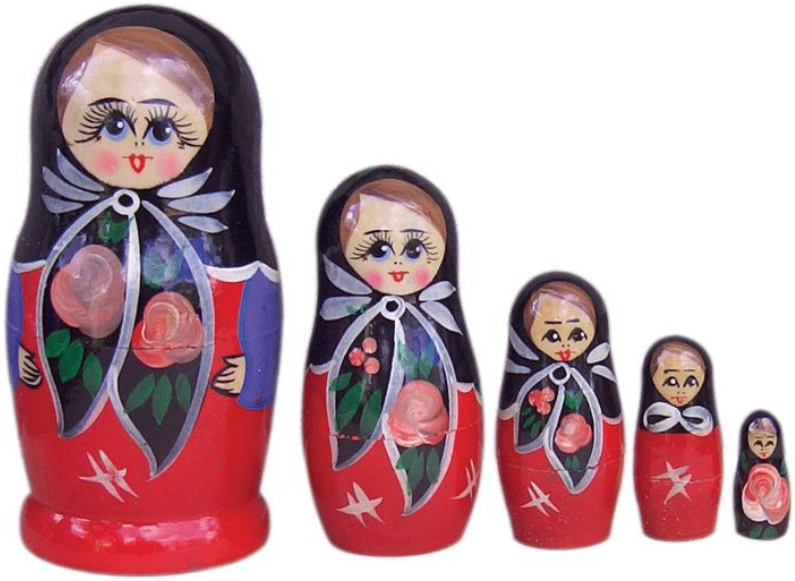

Вокруг нас великое множество подобных фигур. Подобие нас окружает. Вот некоторые примеры из нашей жизни.

Игрушки

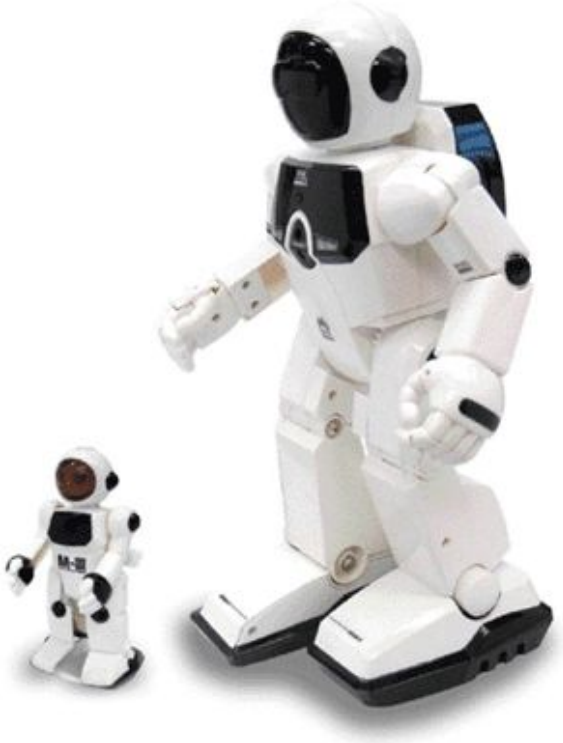

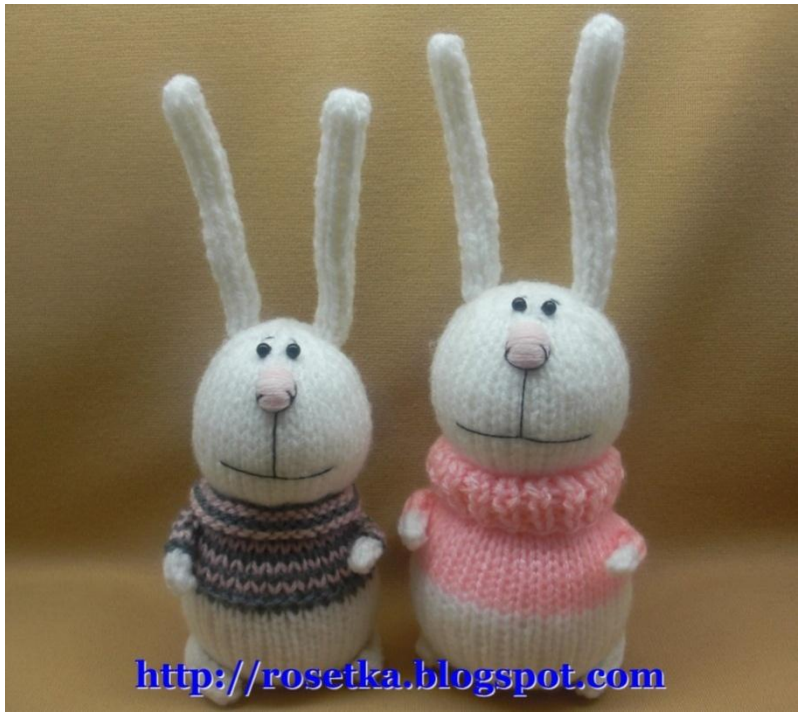

Растения

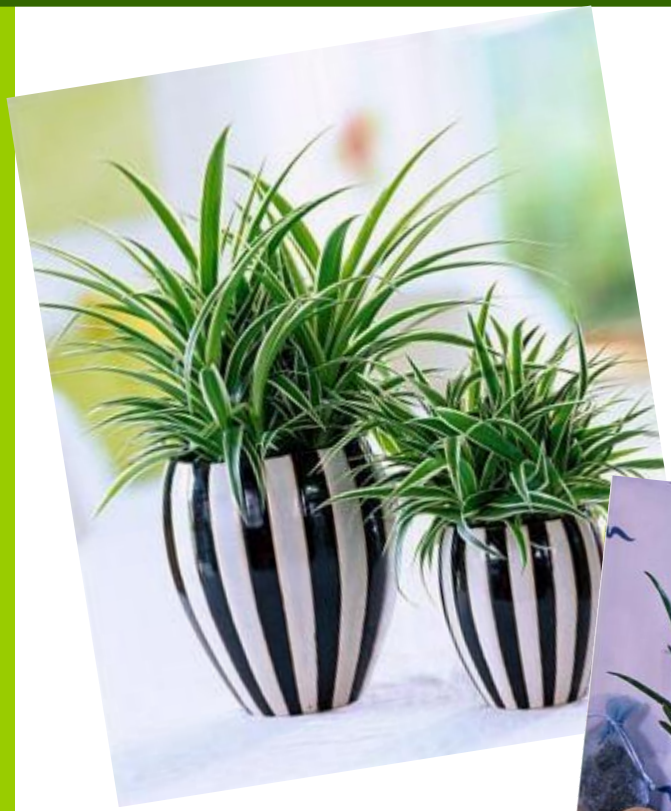

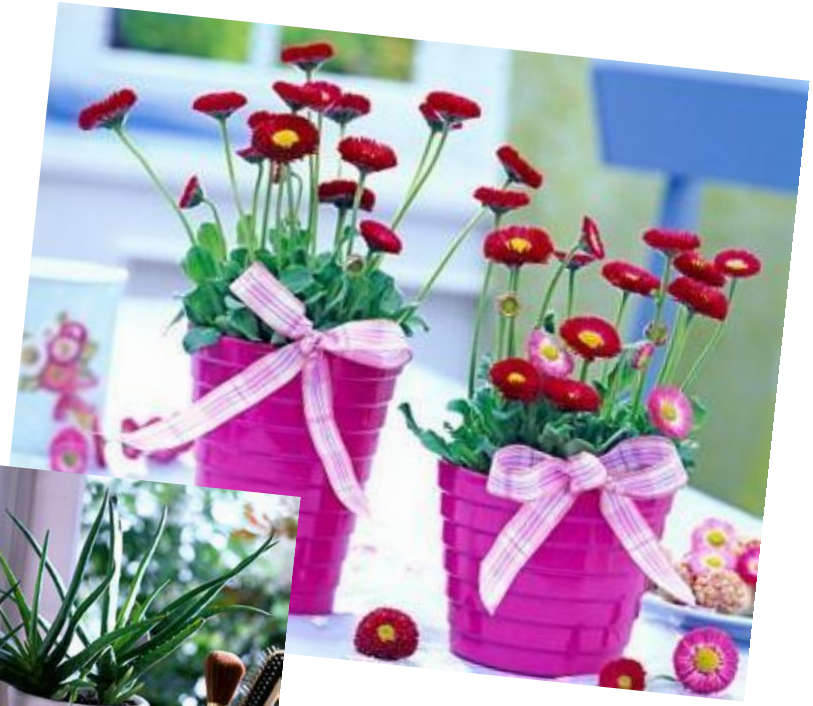

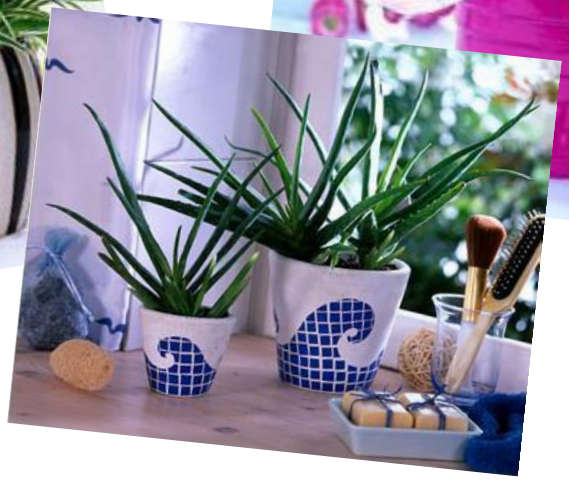

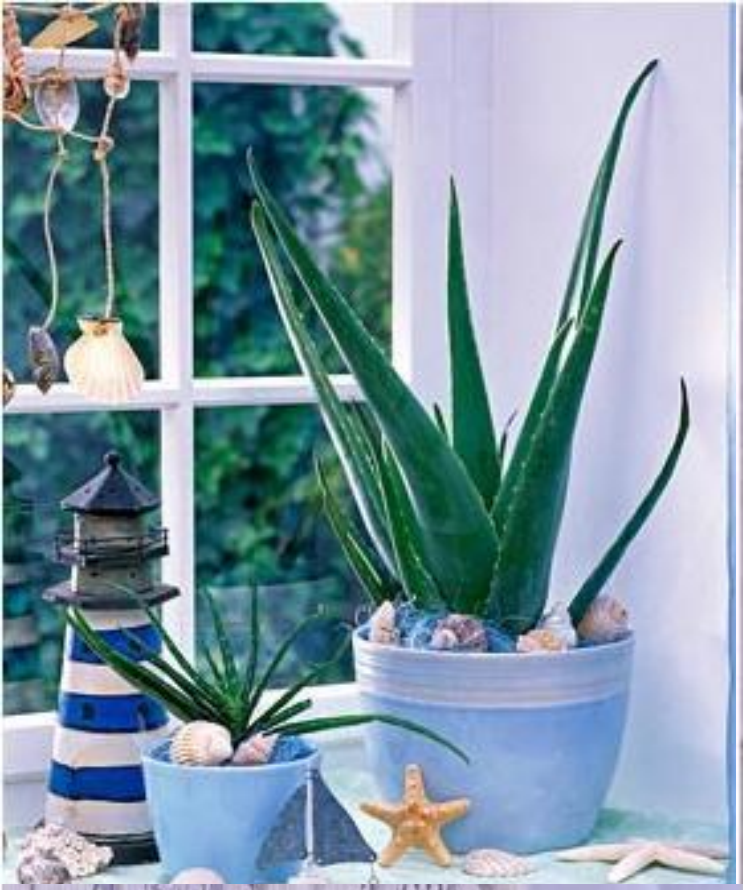

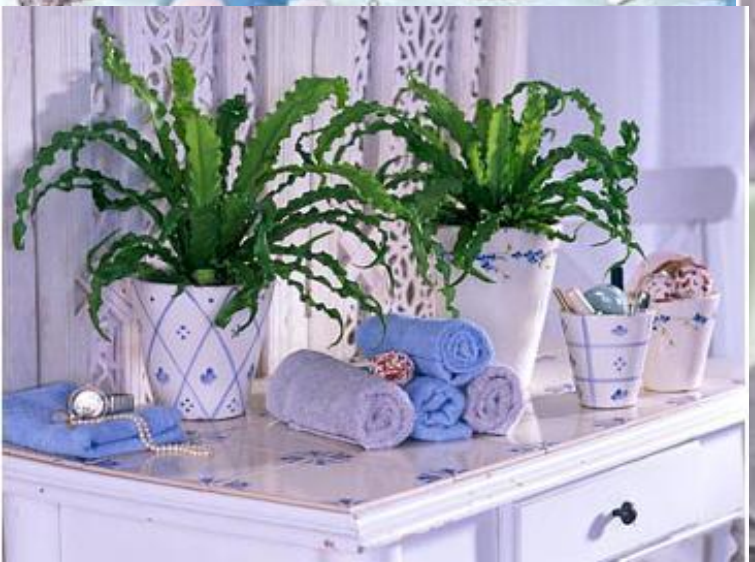

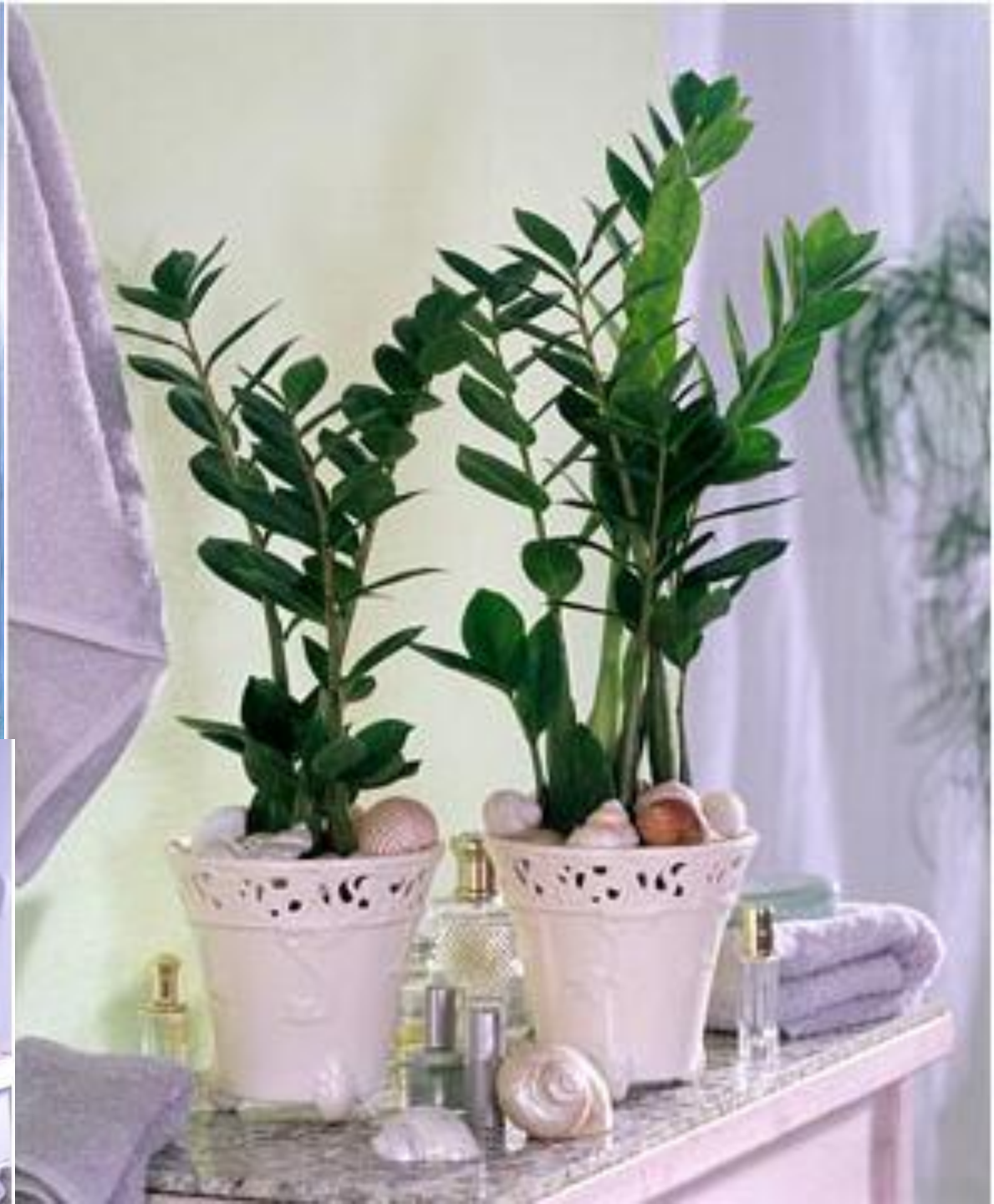

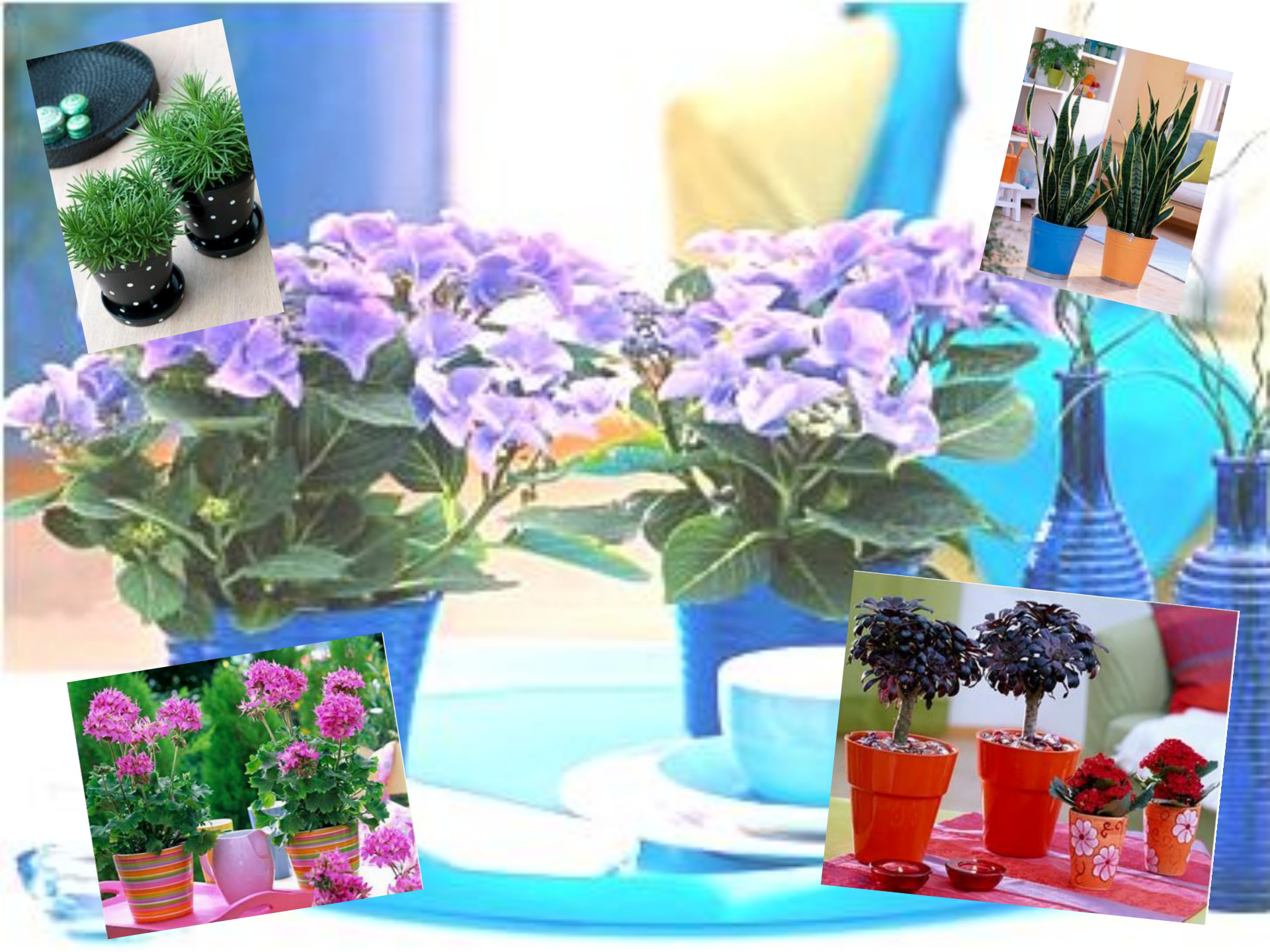

Животные

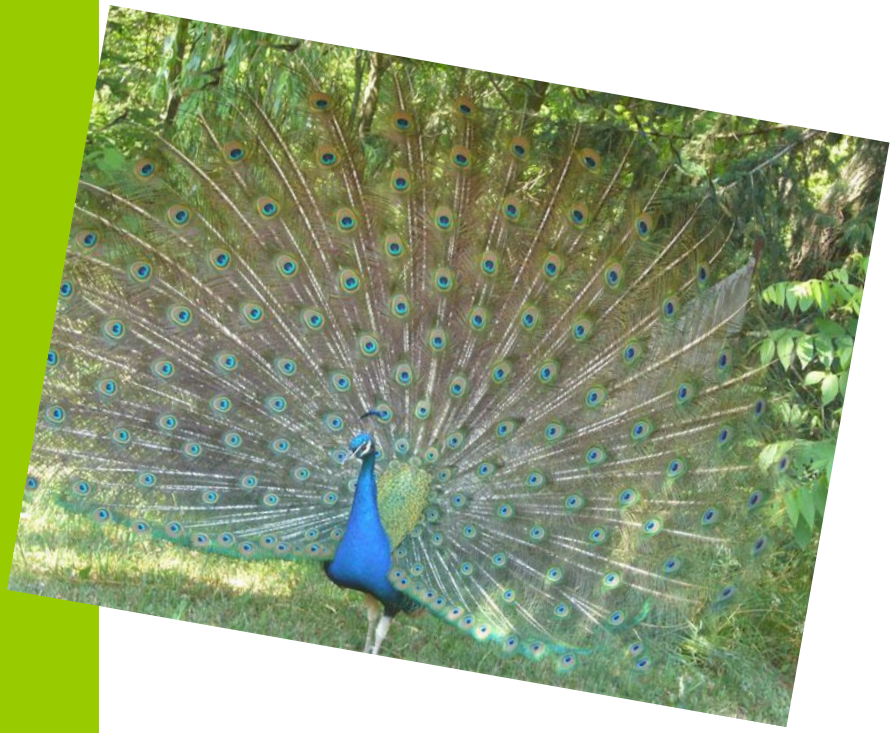

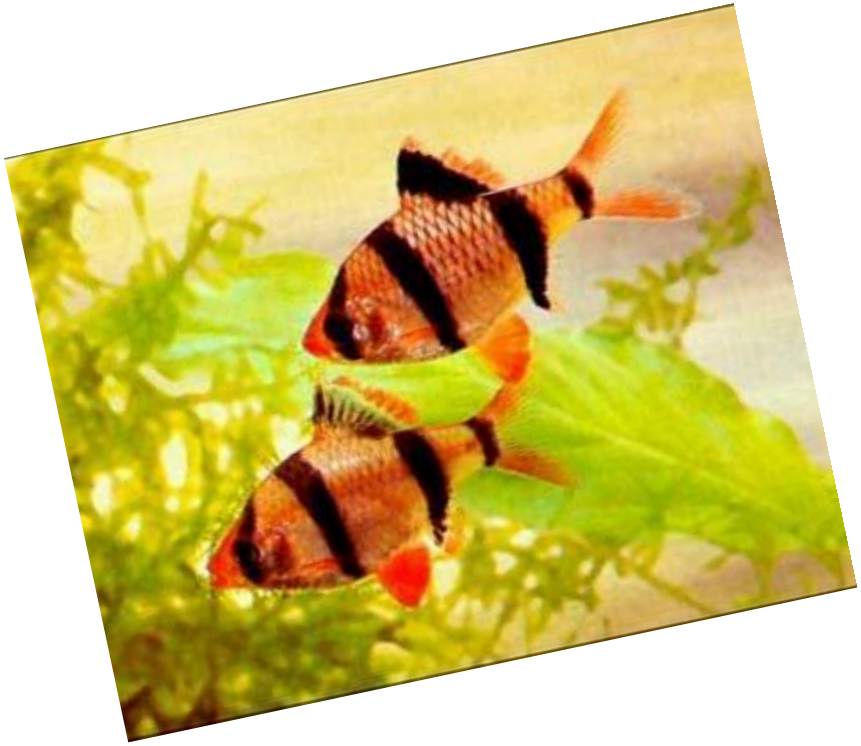

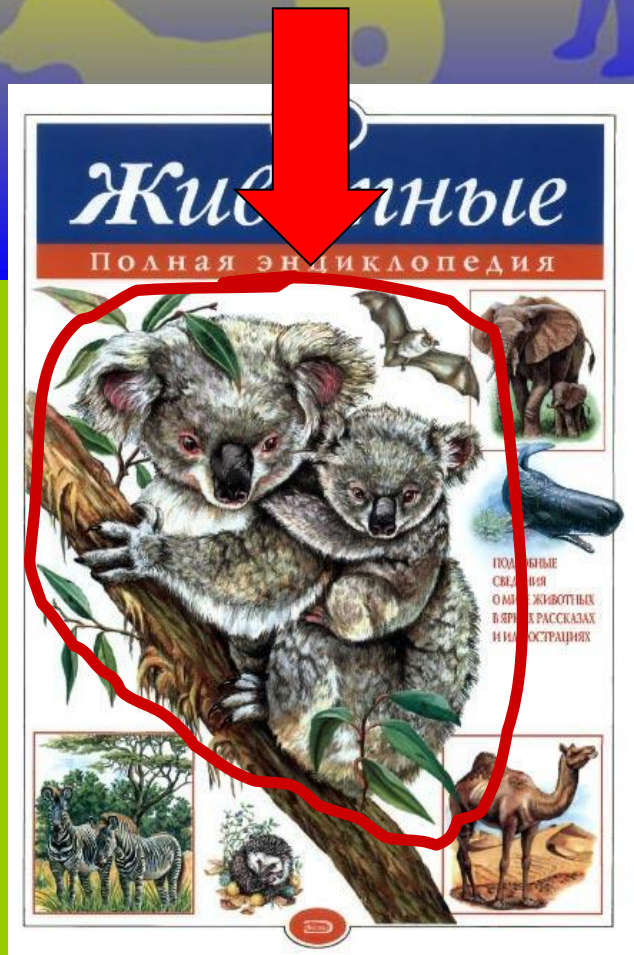
Жив ные
Полная энциклопедия

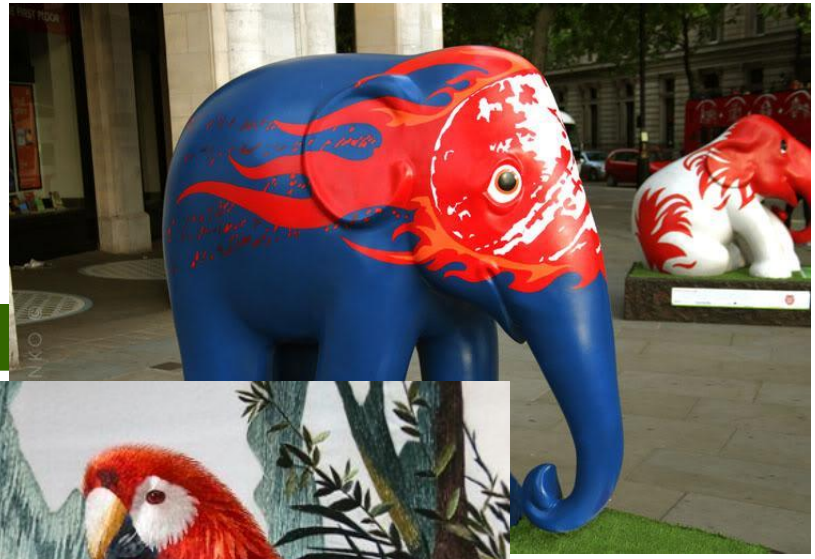

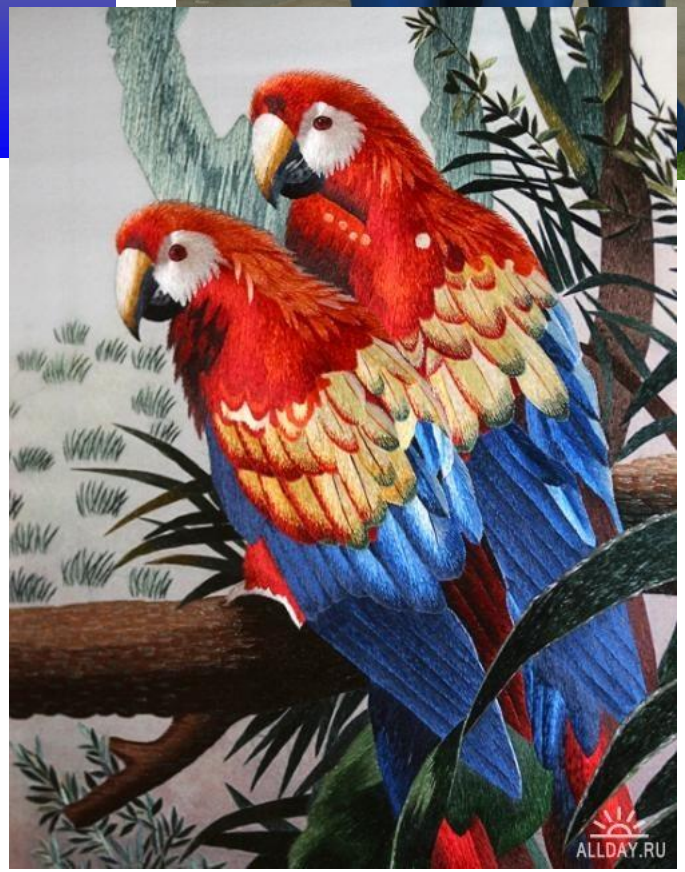
ALLDAY.RU

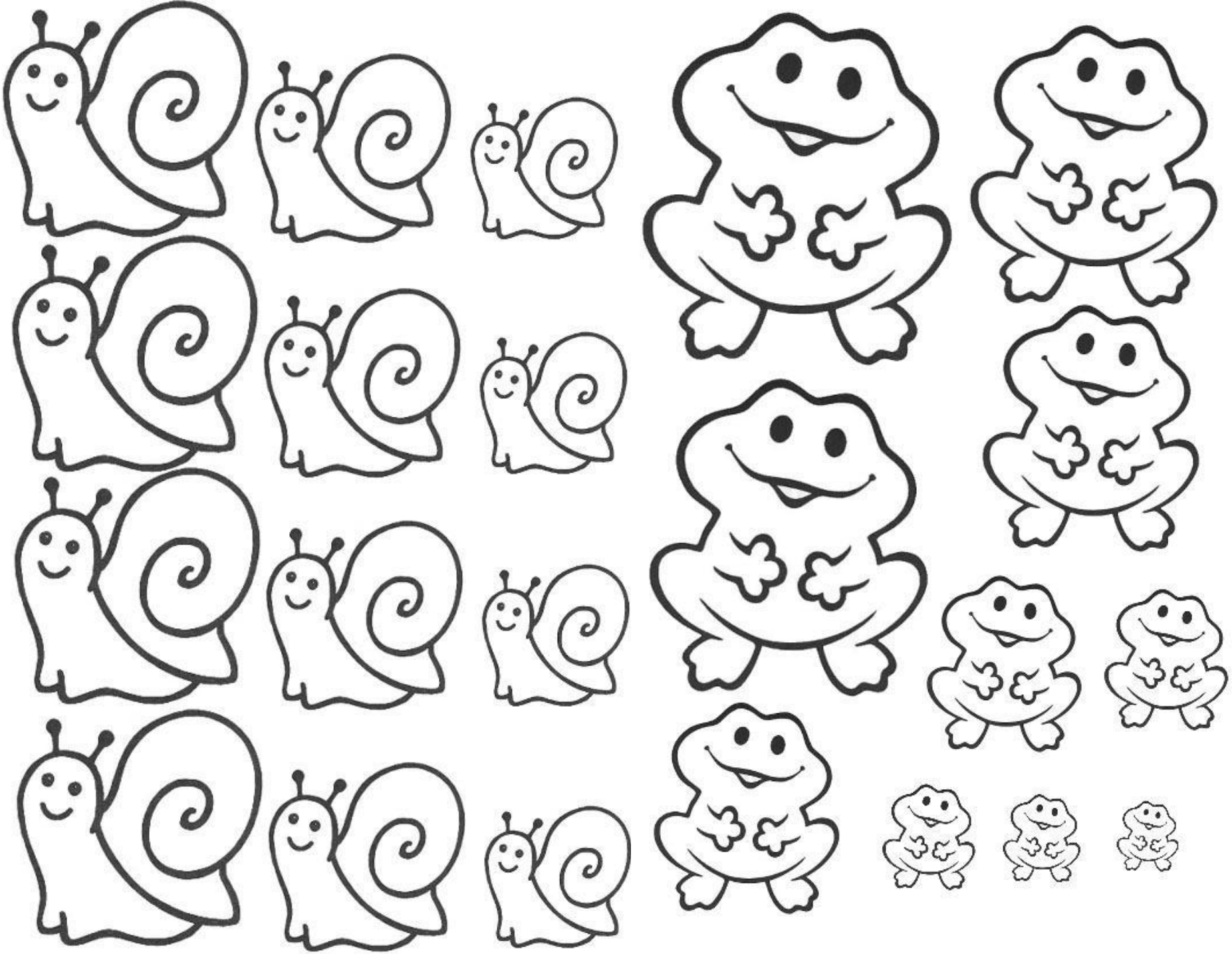

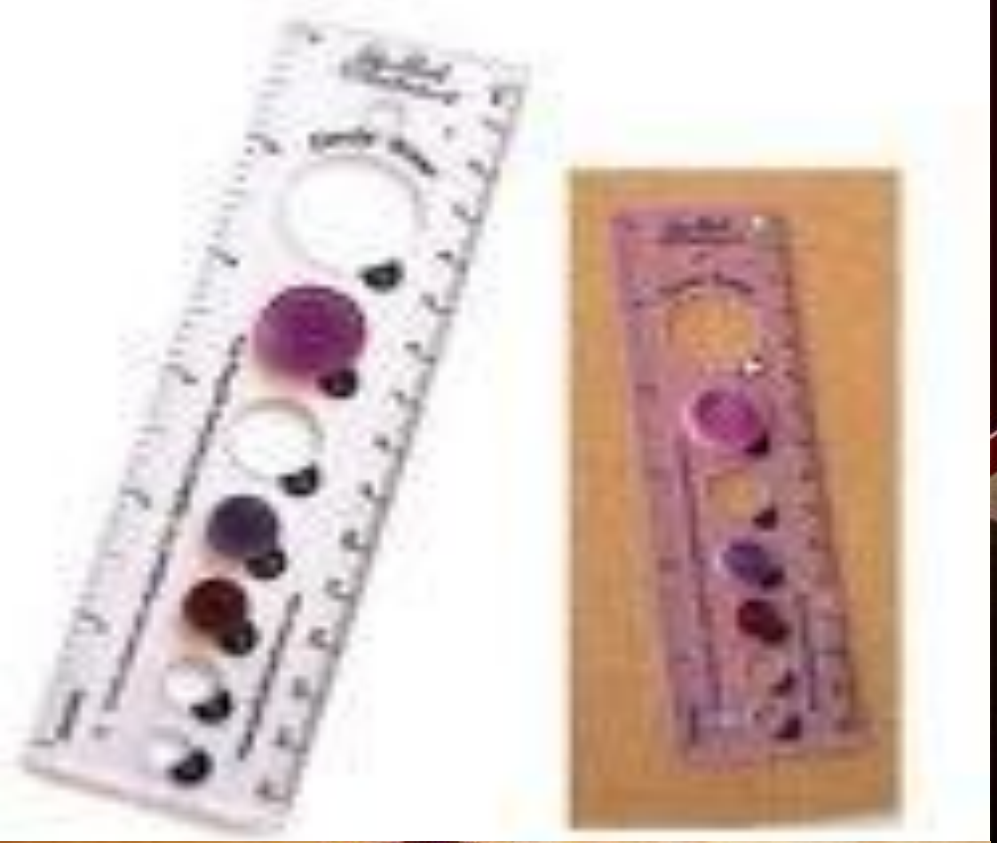

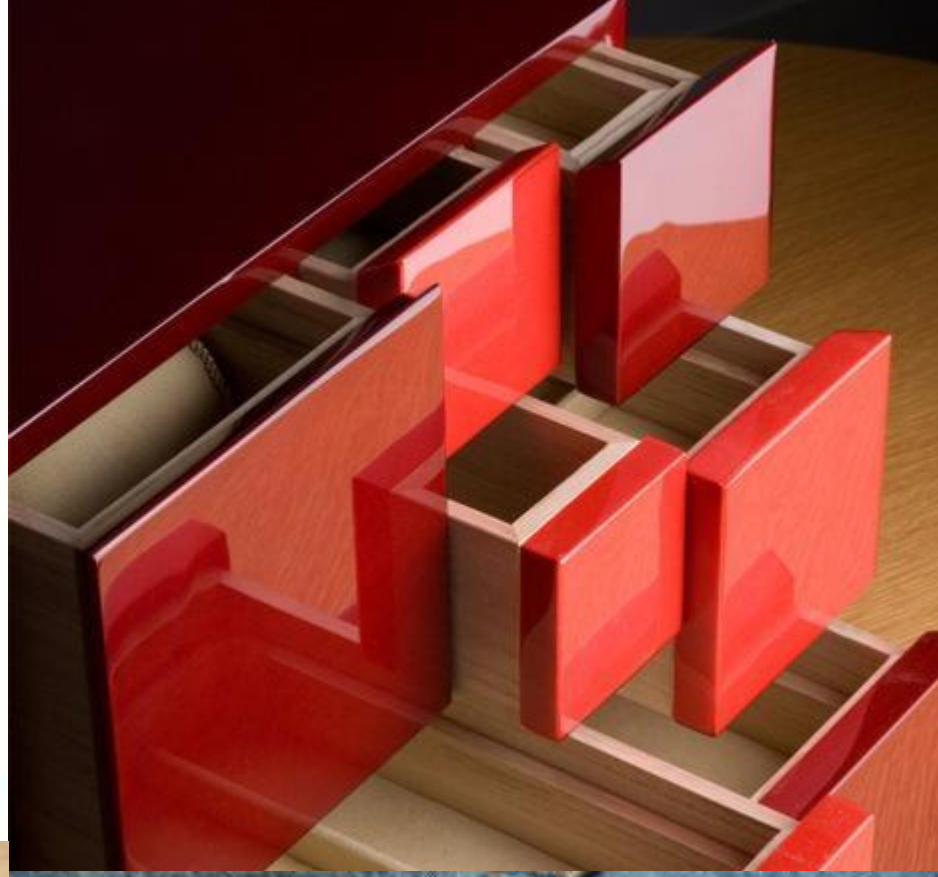

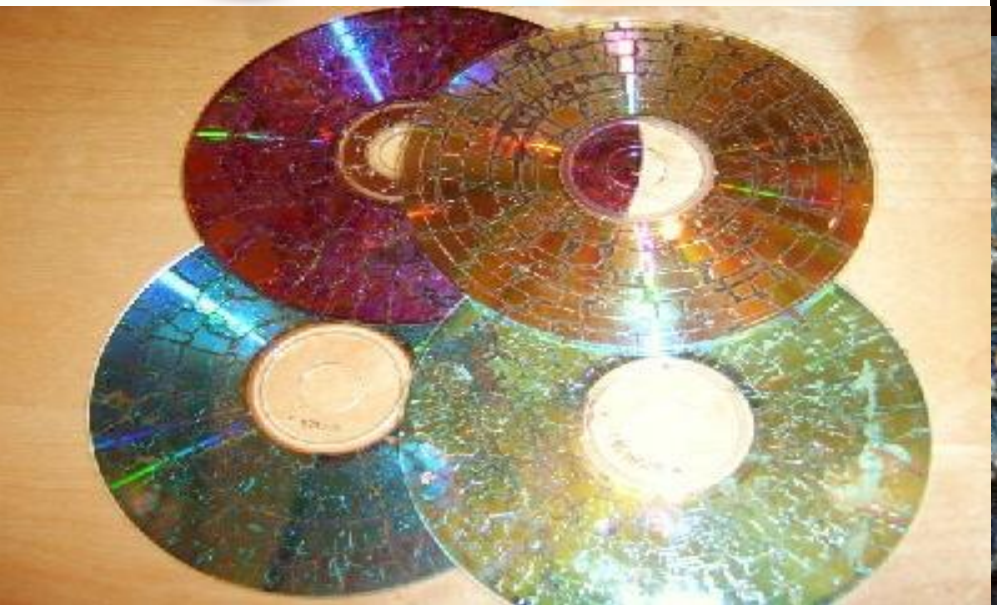

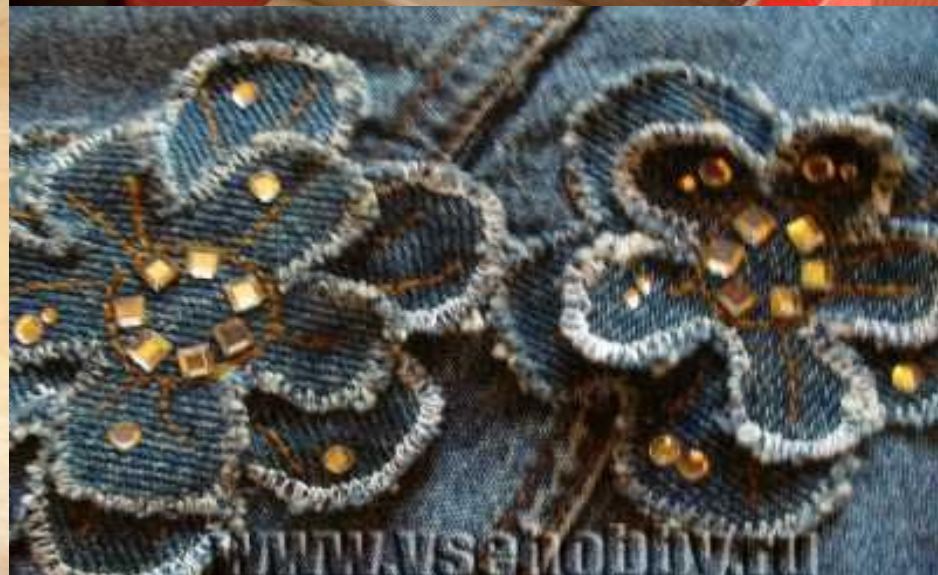

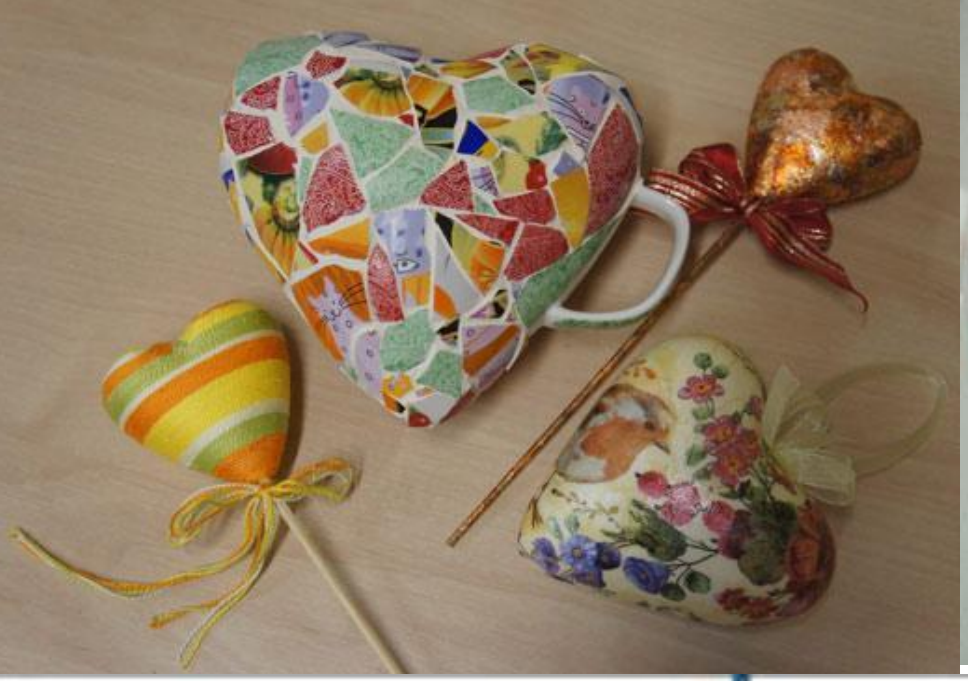

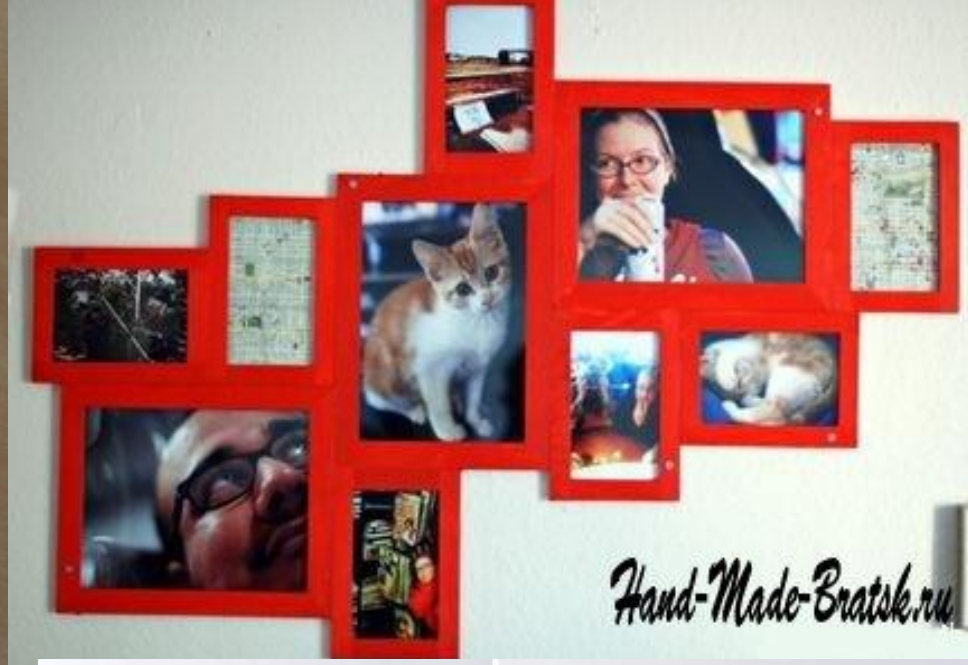
Hand-Made-Bratsk.ru

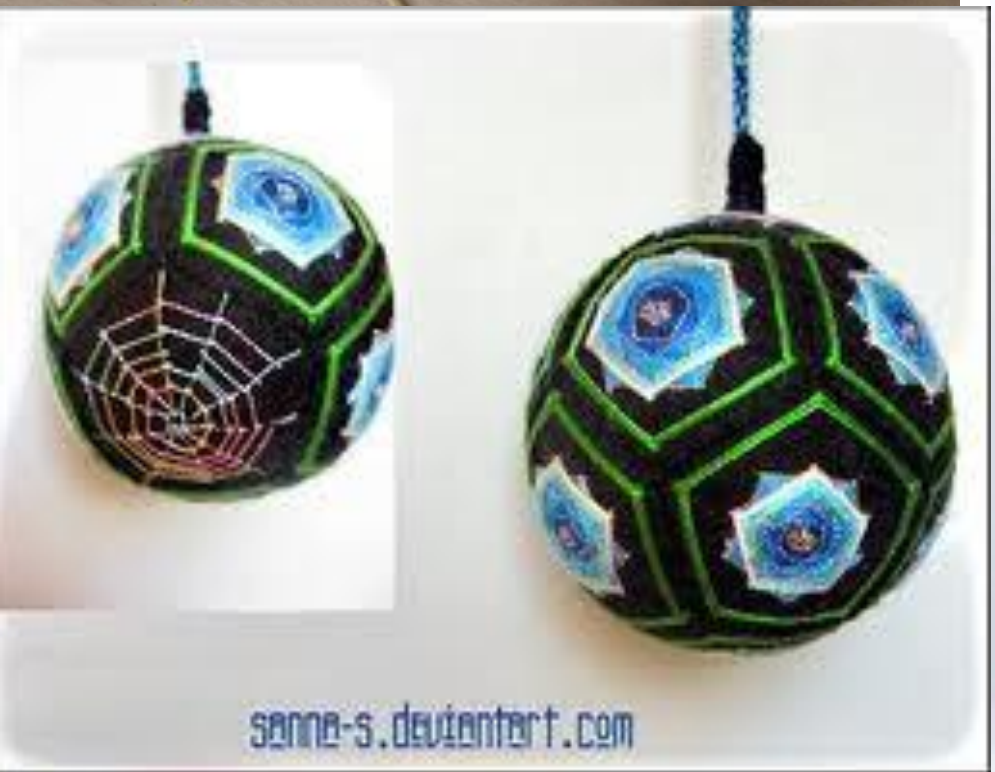
sanna-s.deviantart.com

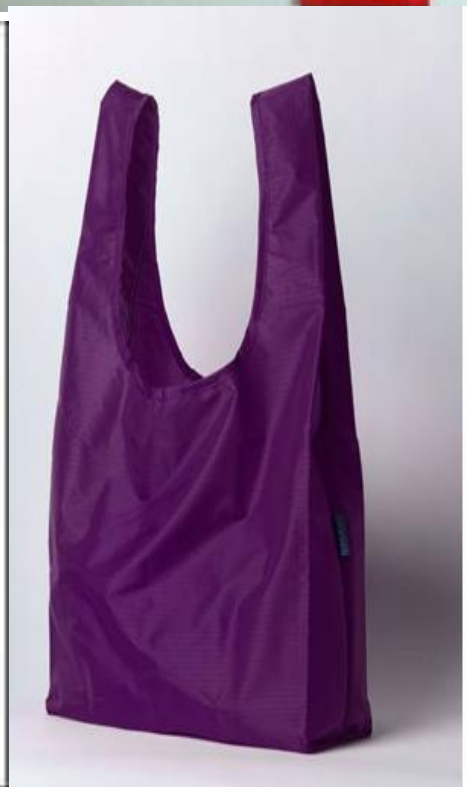

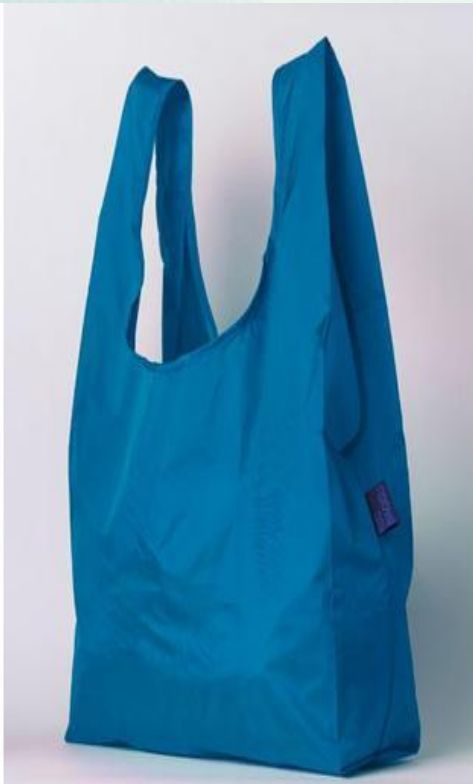

Всё это ПОДОБИЕ!

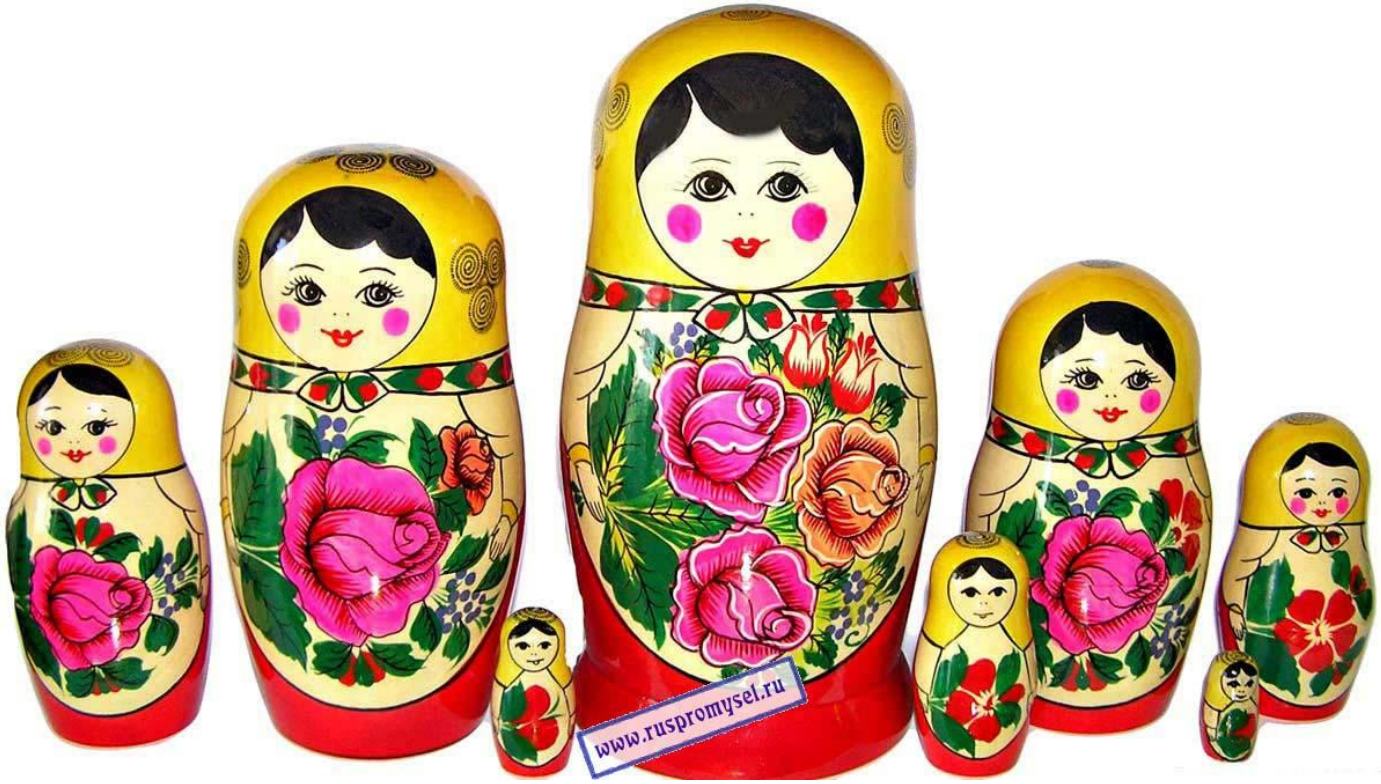

Использовались материалы Интернета.

КОНЕЦ)))

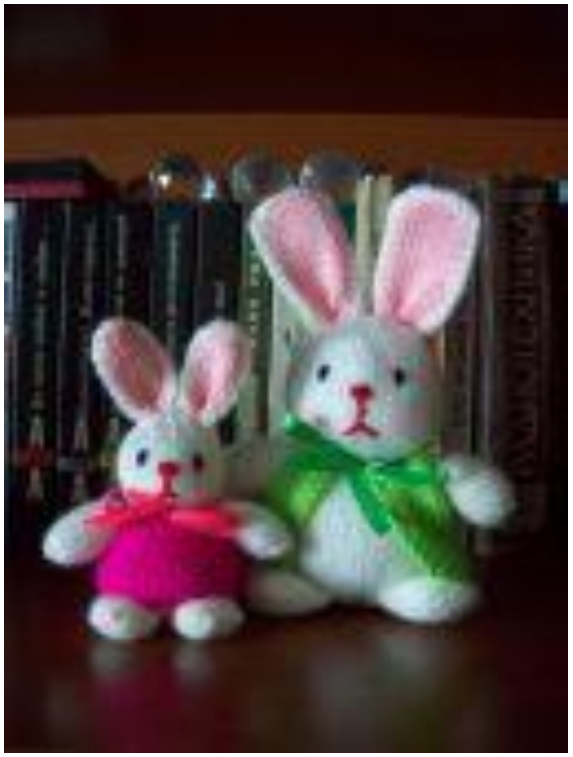

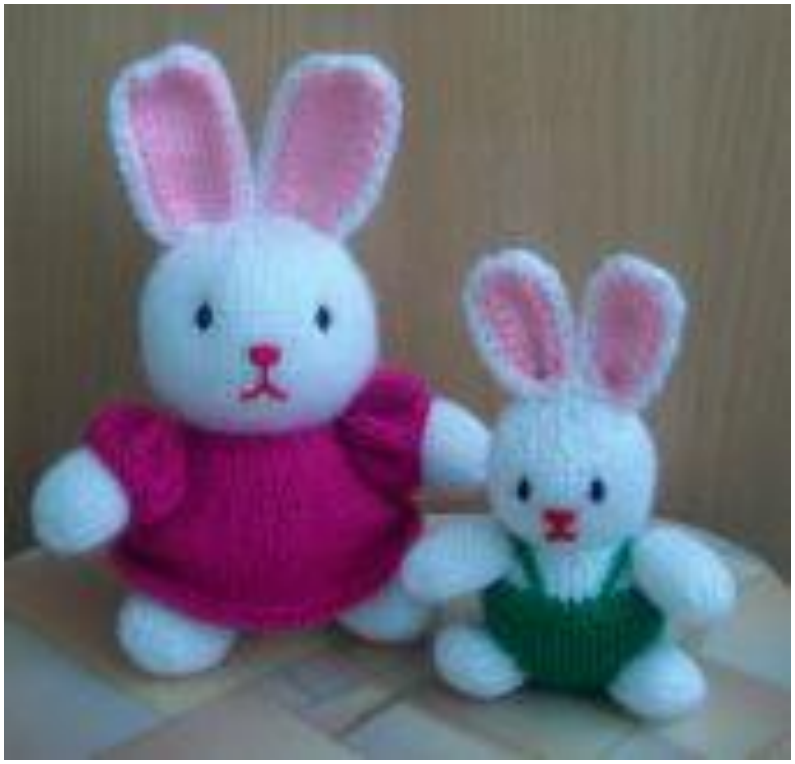