Подобные треугольники

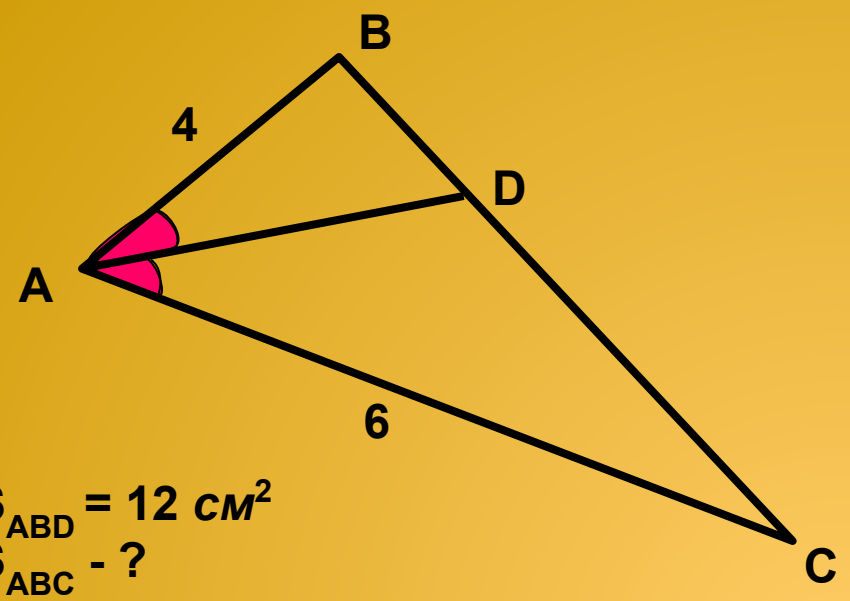

$S_{ABD} = 12\ см^2$
S_{ABC} - ?

$$\frac{S_{ABD}}{S_{ACD}} = \frac{AB \cdot AD}{AD \cdot AC} = \frac{AB}{AC};$$

$$S_{ACD} = 18 см^2;$$

$$\boxed{S_{ABC} = 30 см^2.}$$

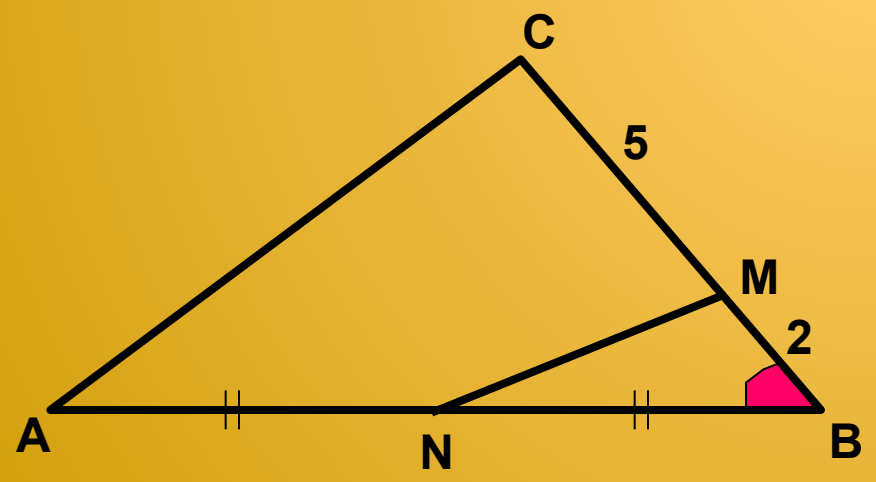

$S_{BMN} = 4\ см^2$
S_{ABC} - ?

$$\frac{S_{BMN}}{S_{ABC}} = \frac{BM \cdot BN}{BC \cdot AB} = \frac{2 \cdot BN}{7 \cdot (2BN)} = \frac{1}{7};$$

$$\boxed{S_{ABC} = 28 см^2.}$$

Презентация Сырцовой С.В.
учителя Лицея 43 г. Саранска

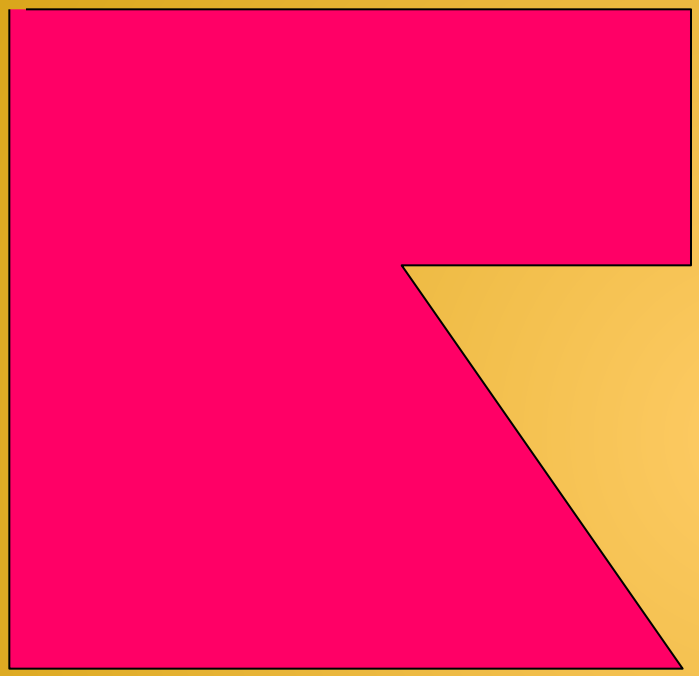

Изобразите фигуру, подобную этой:

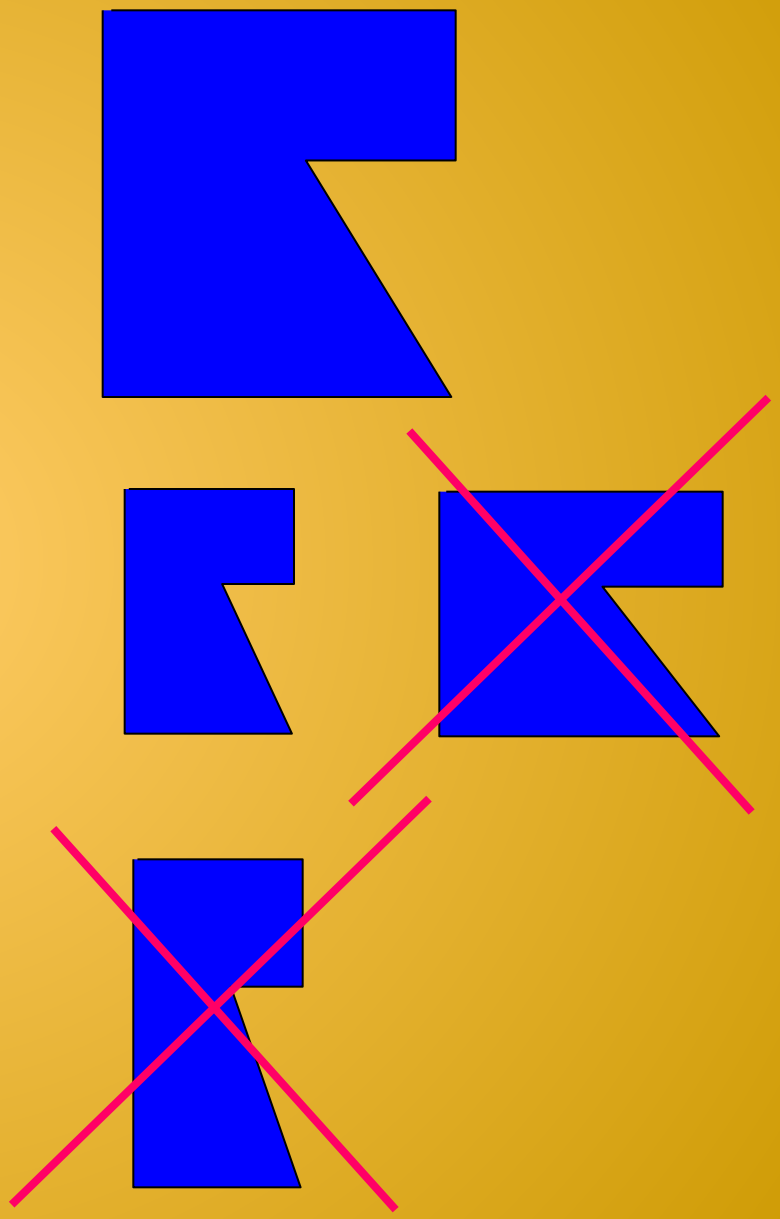

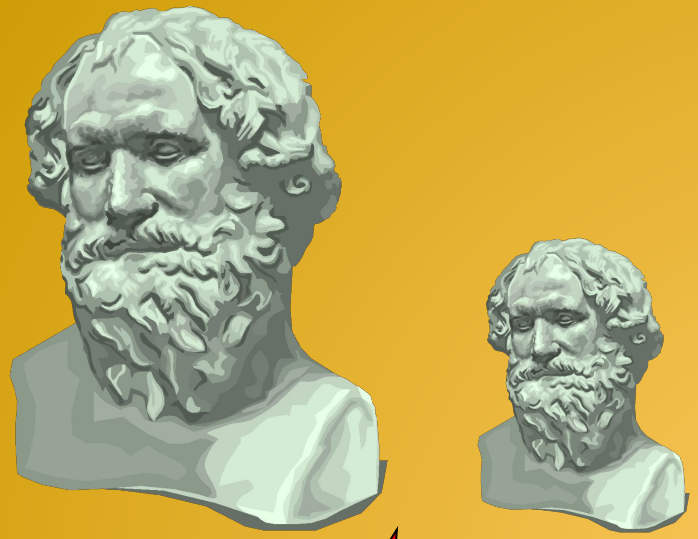

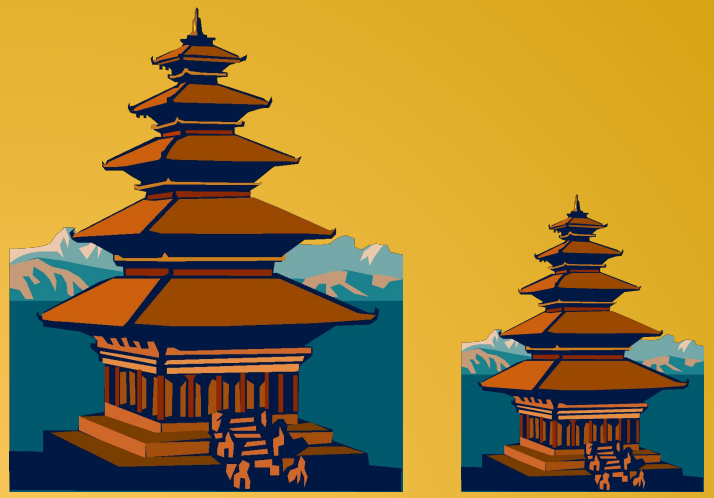

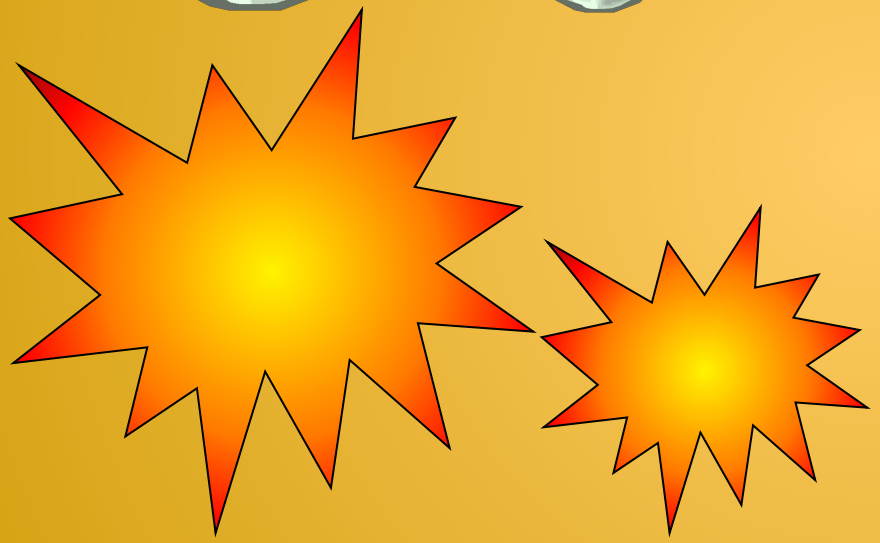

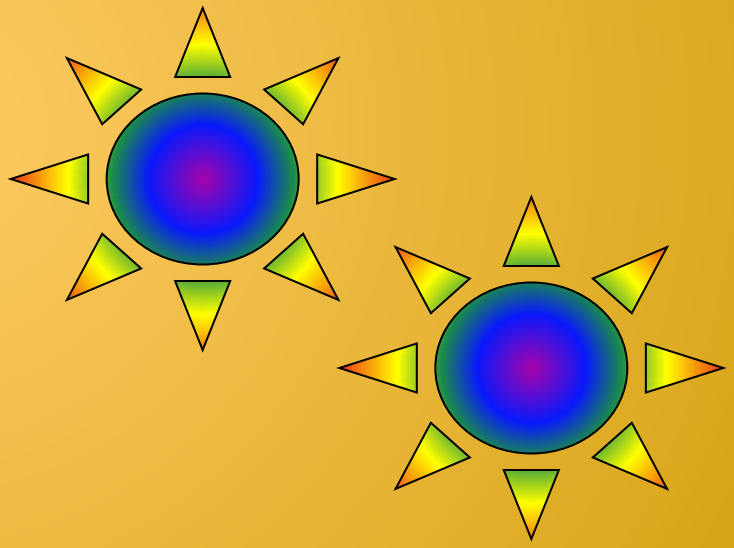

Где мы встречаемся с преобразованием подобия?
Всегда ли подобны друг другу два прямоугольника?
Какие фигуры всегда подобны?

Подобные треугольники

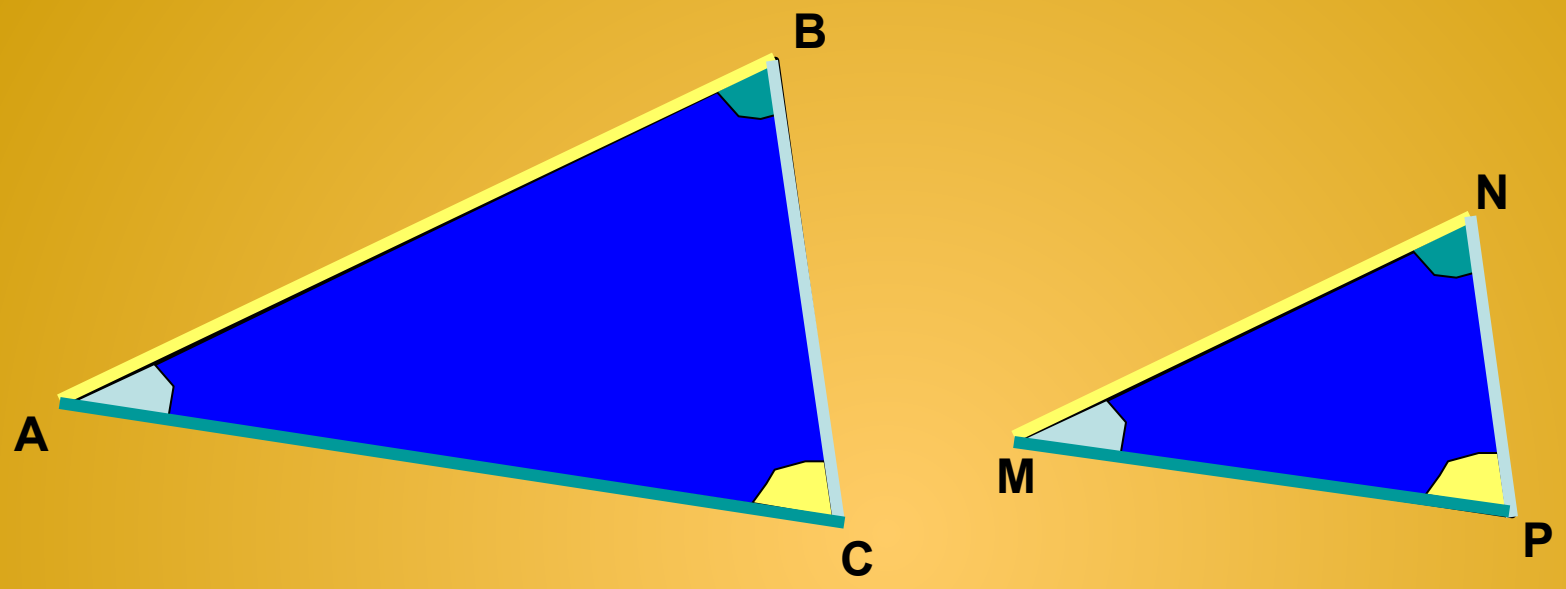

$$\Delta\, ABC \sim \Delta MNP$$

$$\angle A = \angle M; \quad \angle B = \angle N; \quad \angle C = \angle P$$

$$\frac{AB}{MN} = \frac{BC}{PN} = \frac{AC}{MP}$$

сходственные стороны

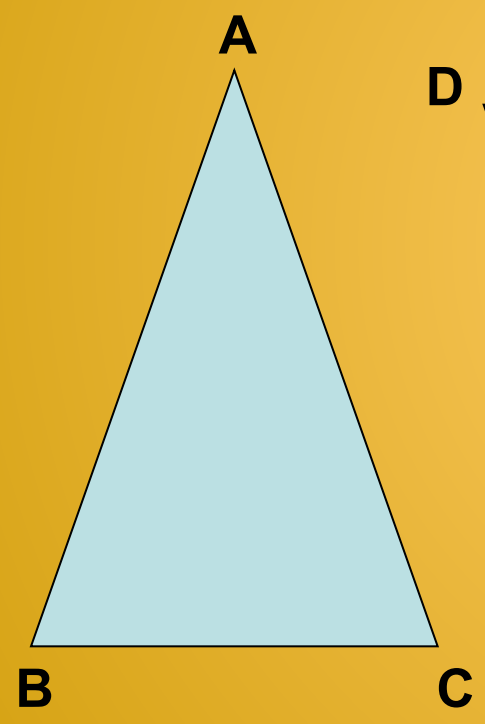

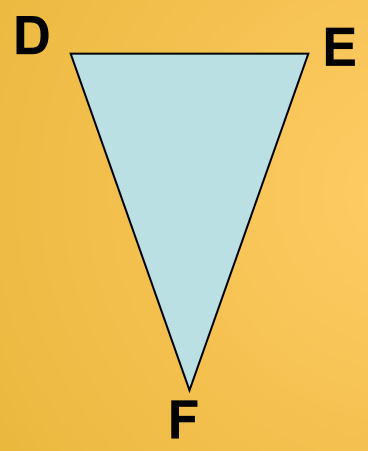

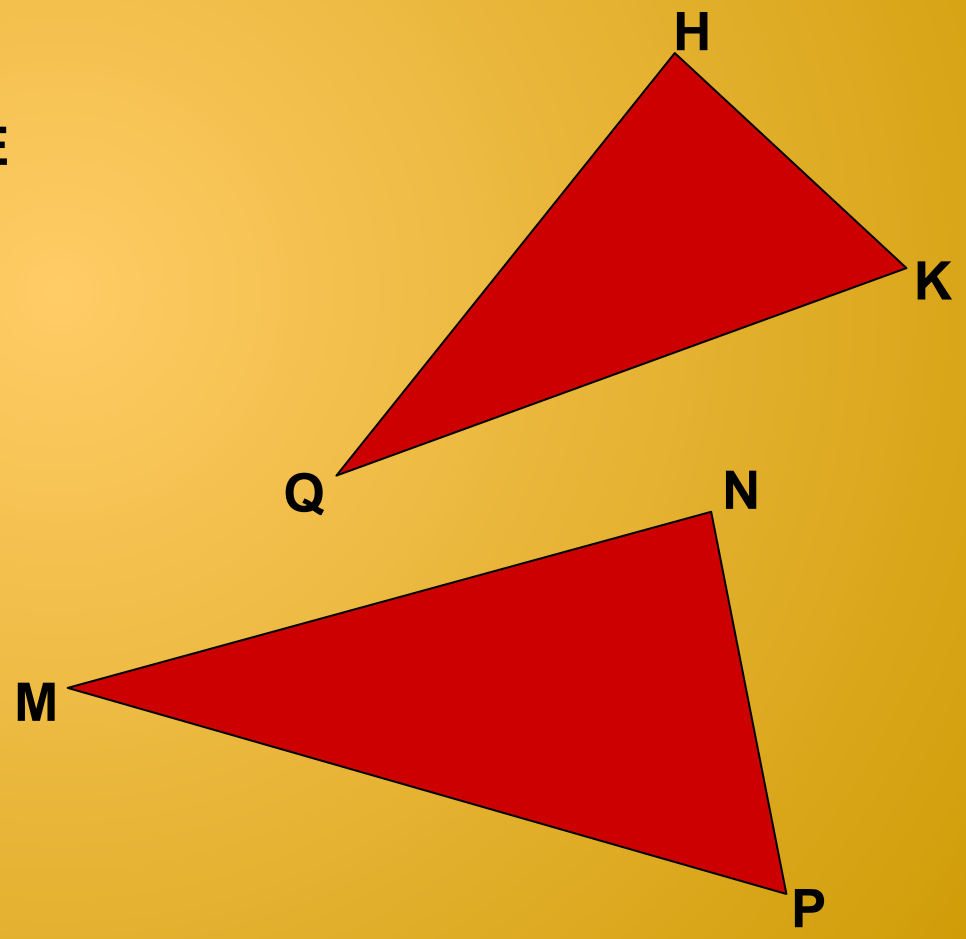

Сходственные стороны – стороны, лежащие напротив равных углов многоугольников.

Сходственные стороны – стороны, лежащие напротив равных углов многоугольников.

подобных

В треугольниках ABC и KMN стороны AB и KM, стороны BC и MN являются сходственными. Какие углы в этих треугольниках равны?

Подобные треугольники

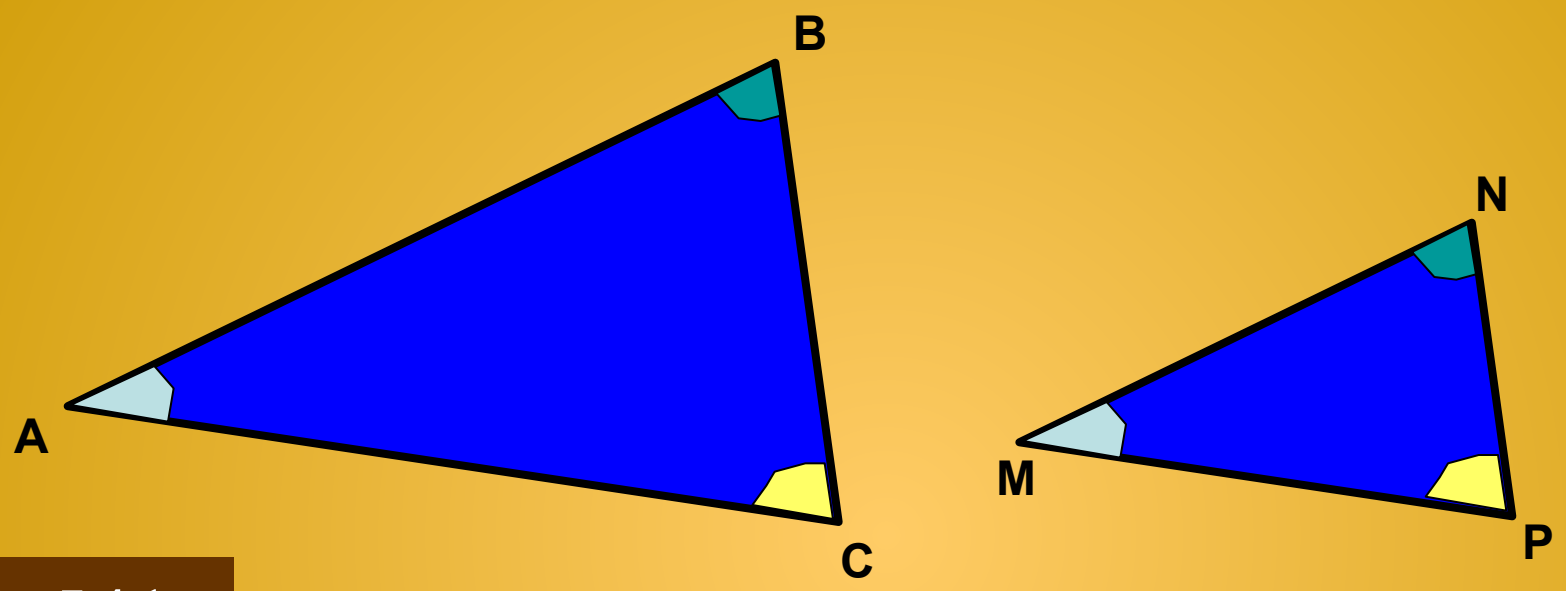

№ 541;

№ 542.

$$\Delta\, ABC \sim \Delta MNP$$

$$\angle A = \angle M; \quad \angle B = \angle N; \quad \angle C = \angle P$$

$$\frac{AB}{MN} = \frac{BC}{PN} = \frac{AC}{MP} = k$$

коэффициент подобия (отношение сходственных сторон)

Подобные треугольники

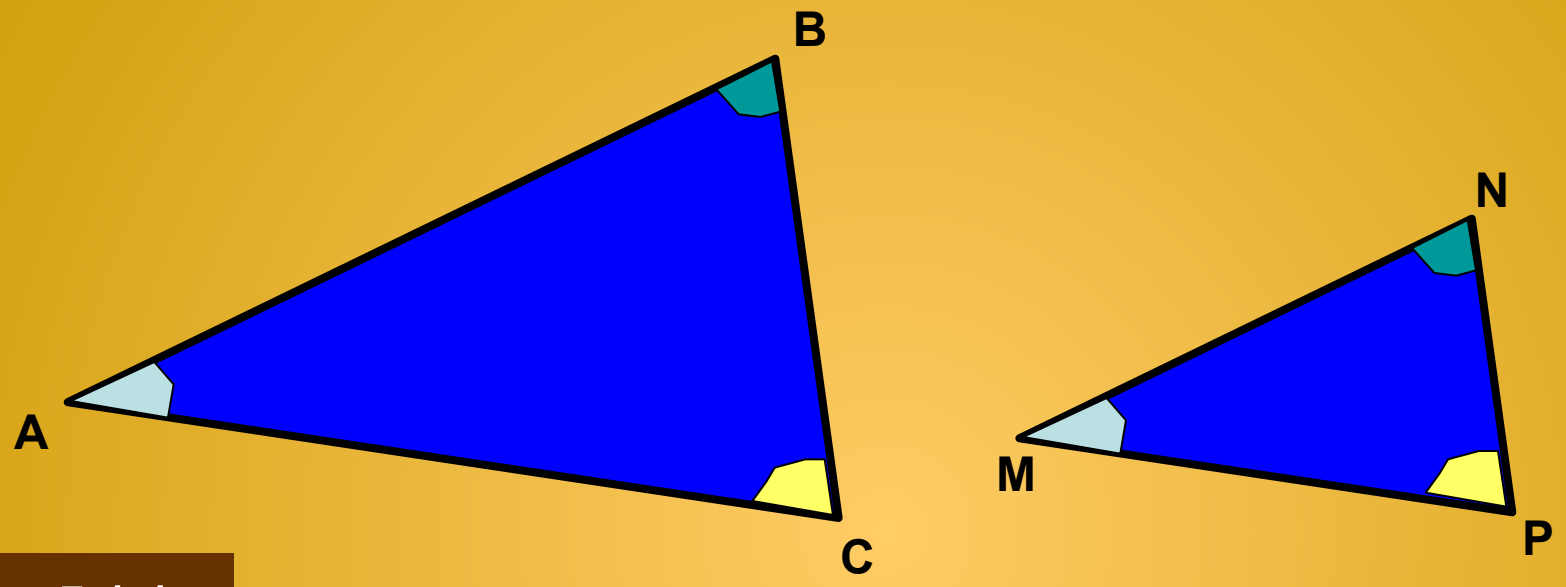

№ 544;

№ 547.

$$\Delta\, ABC \sim \Delta MNP$$

$$\frac{S_{ABC}}{S_{MNP}} = ? \frac{AB \cdot AC}{MN \cdot MP} = \frac{AB}{MN} \cdot \frac{AC}{MP} = k \cdot k = k^2$$