Повторение.
Четырёхугольники.

Параллелограмм.

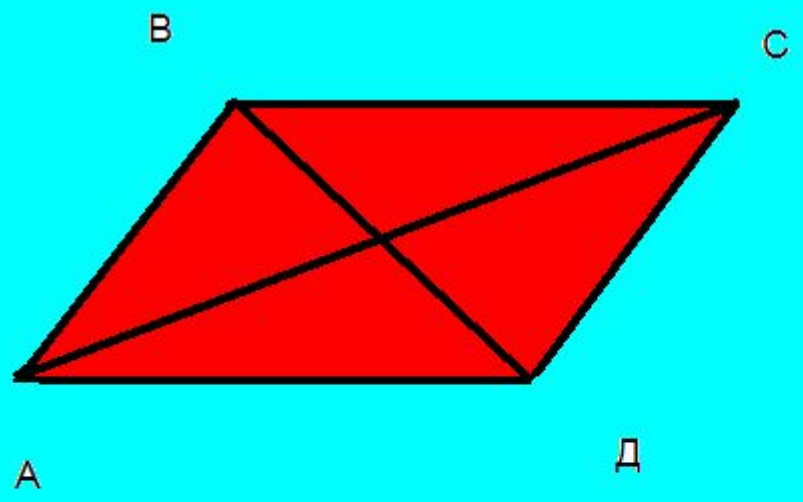

$S = ab\sin\angle A$

$S = ah$

$S = AC \cdot BD\sin\angle BOA$

$S = 1/2P \cdot r$

Ромб.

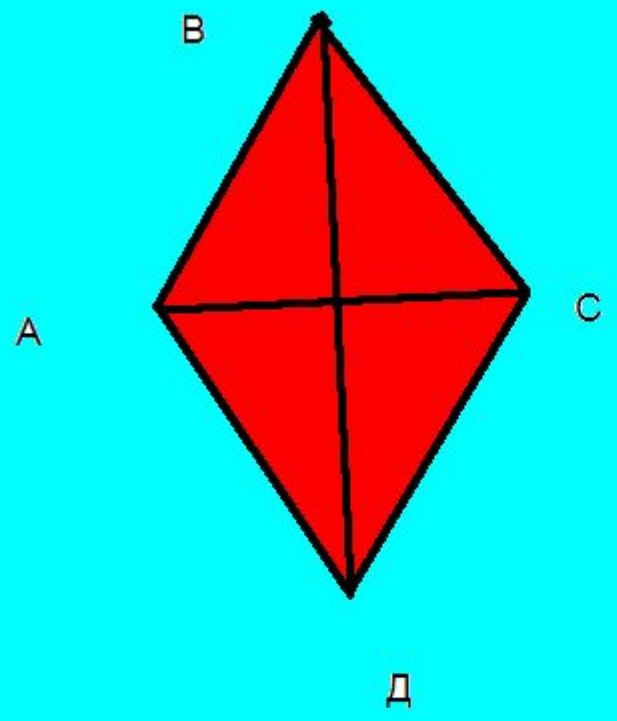

$S = \frac{1}{2} AC \cdot BD$

$AC \perp BD$

Прямоугольник.

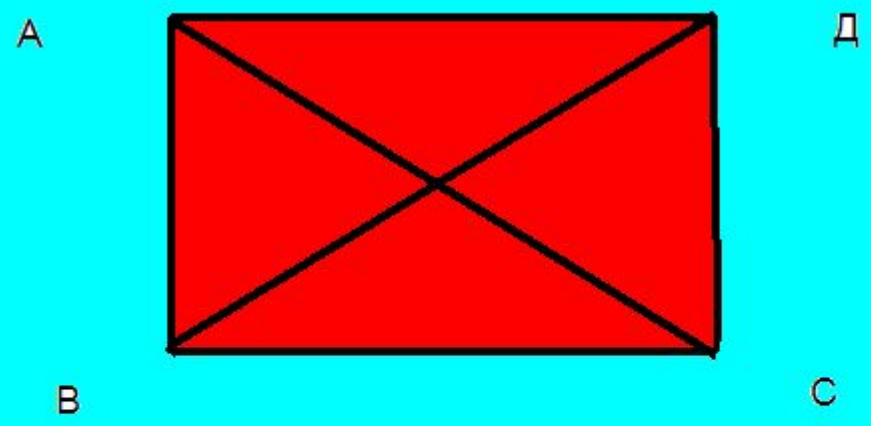

АС=ВД

S=ab

Квадрат.

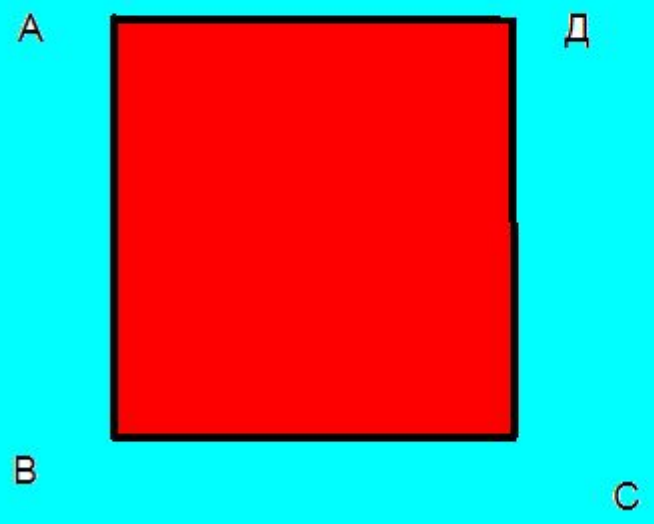

$S=a^2$

$S= \frac{1}{2} AC^2$

Трапеция.

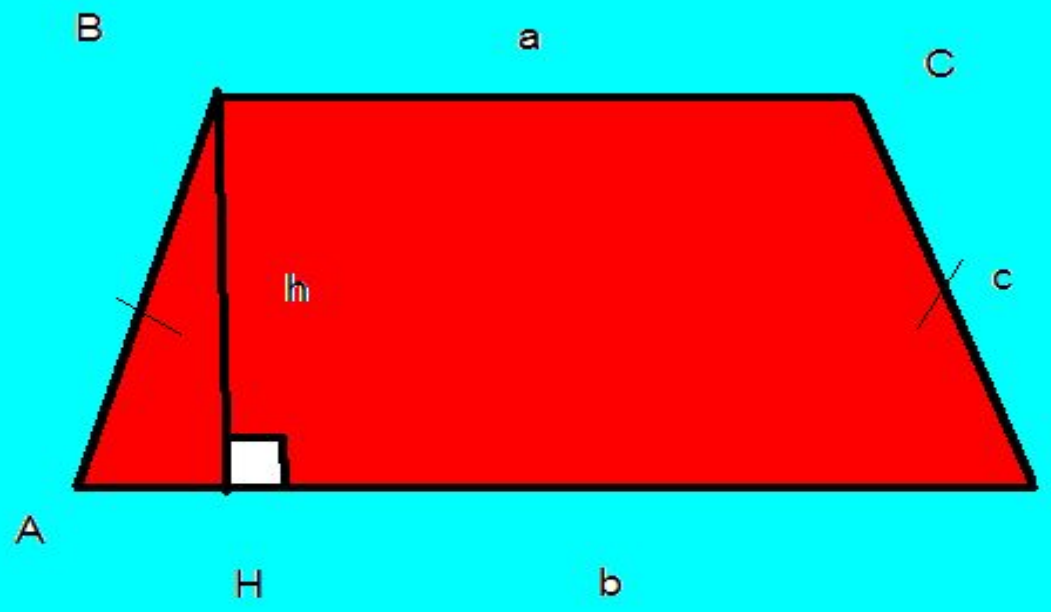

DH=MN(средняя линия)

$S=1/2(a+b)h$

$S=NM\bullet h$

$S=1/2Pr$ $1/2h=r=1/2\sqrt{ab}$

Если a+b=c+c, то можно вписать окружность.

Задачи к уроку.