Признаки равенства прямоугольных треугольников

7 класс

Учитель высшей квалификационной категории Стрелюхина Л. М.

Николай Егорович Жуковский (1847-1921)

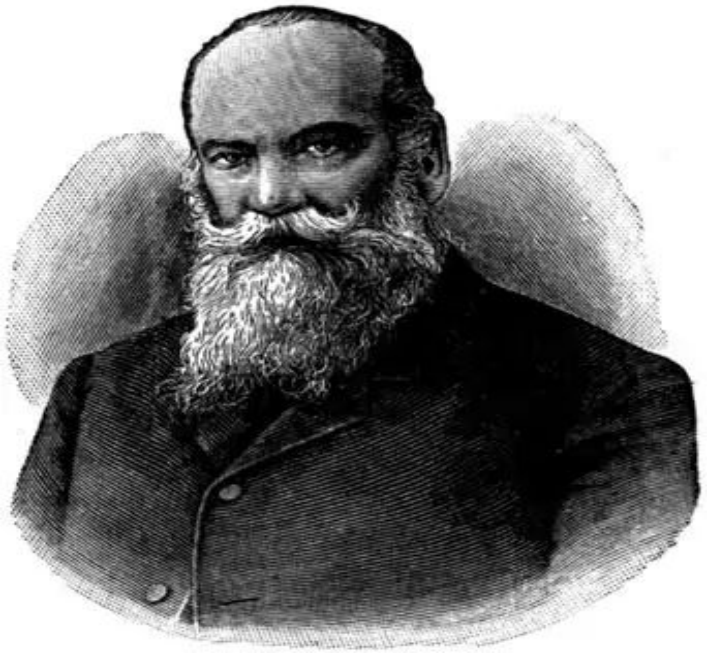

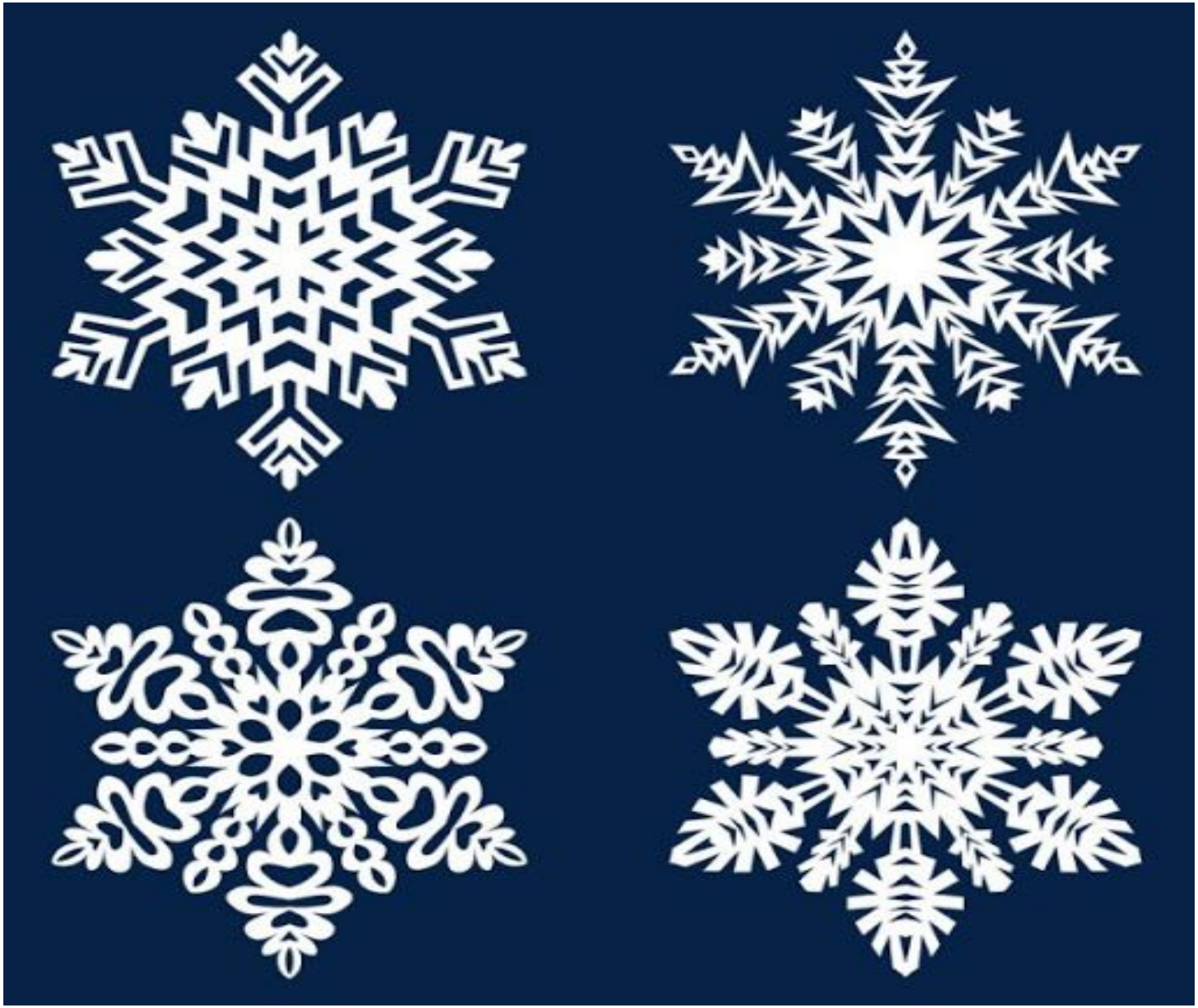

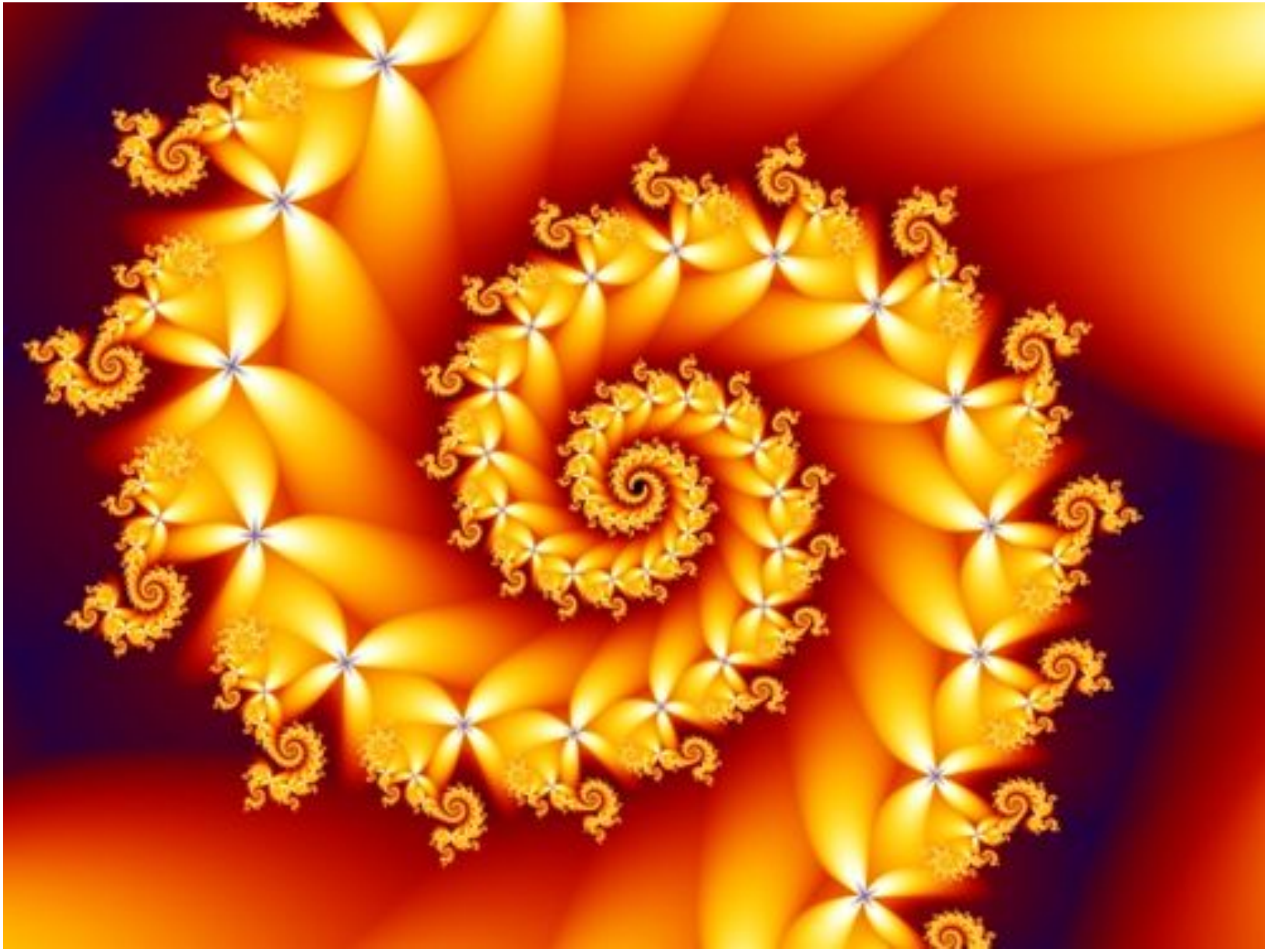

В математике есть своя красота, как в живописи и поэзии.

Казимир Малевич

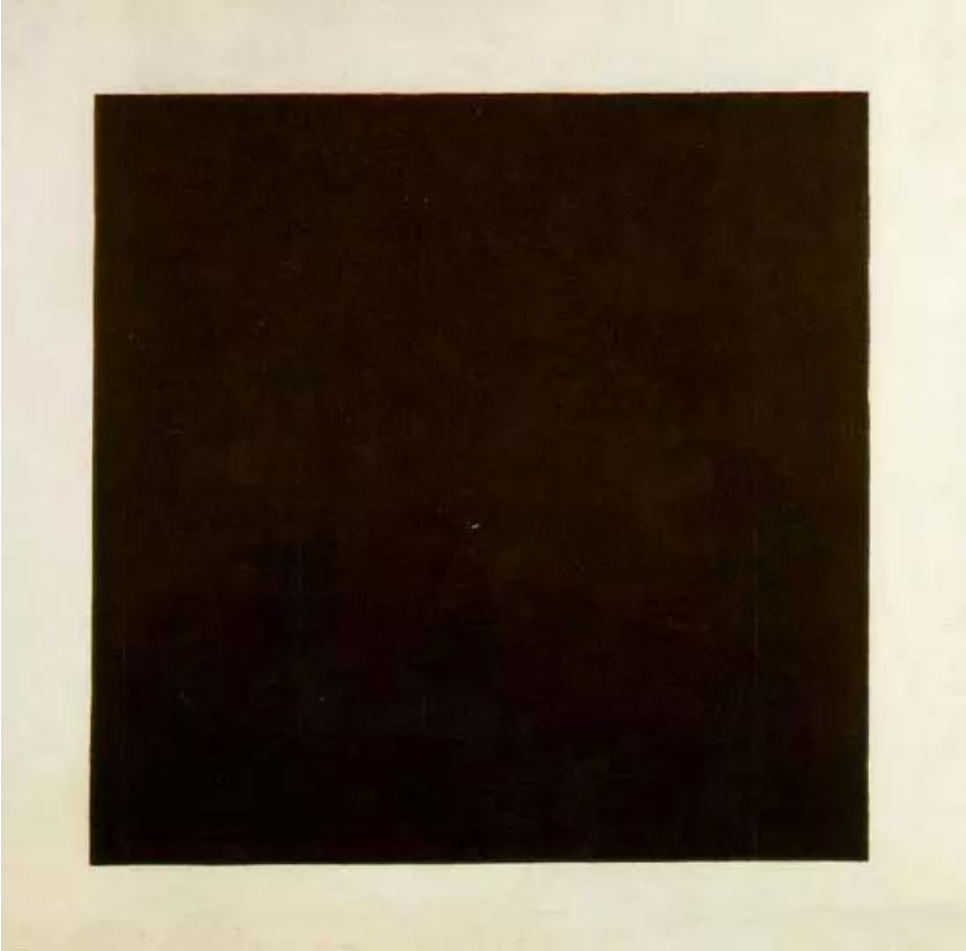

Гипотенузой называется сторона прямоугольного треугольника

противолежащая прямому углу.

Катетом называется сторона прямоугольного треугольника,

прилежащая к прямому углу.

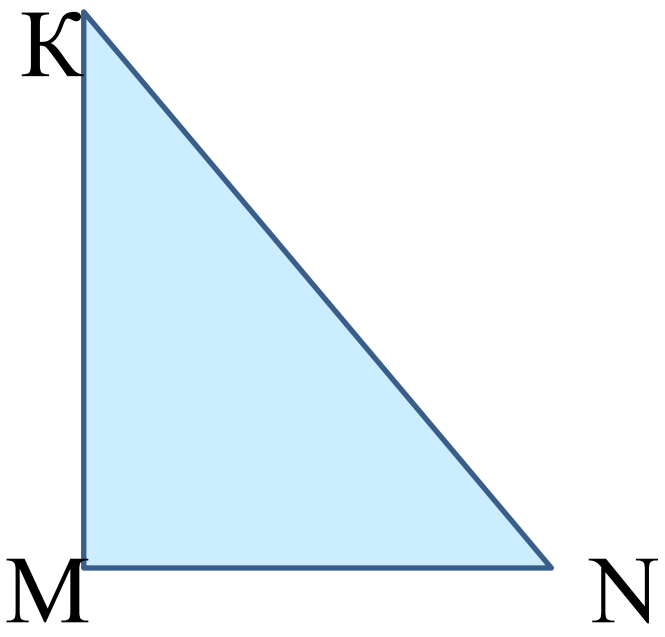

MN **катет**

MK **катет**

KN **гипотенуза**

Определить углы треугольника

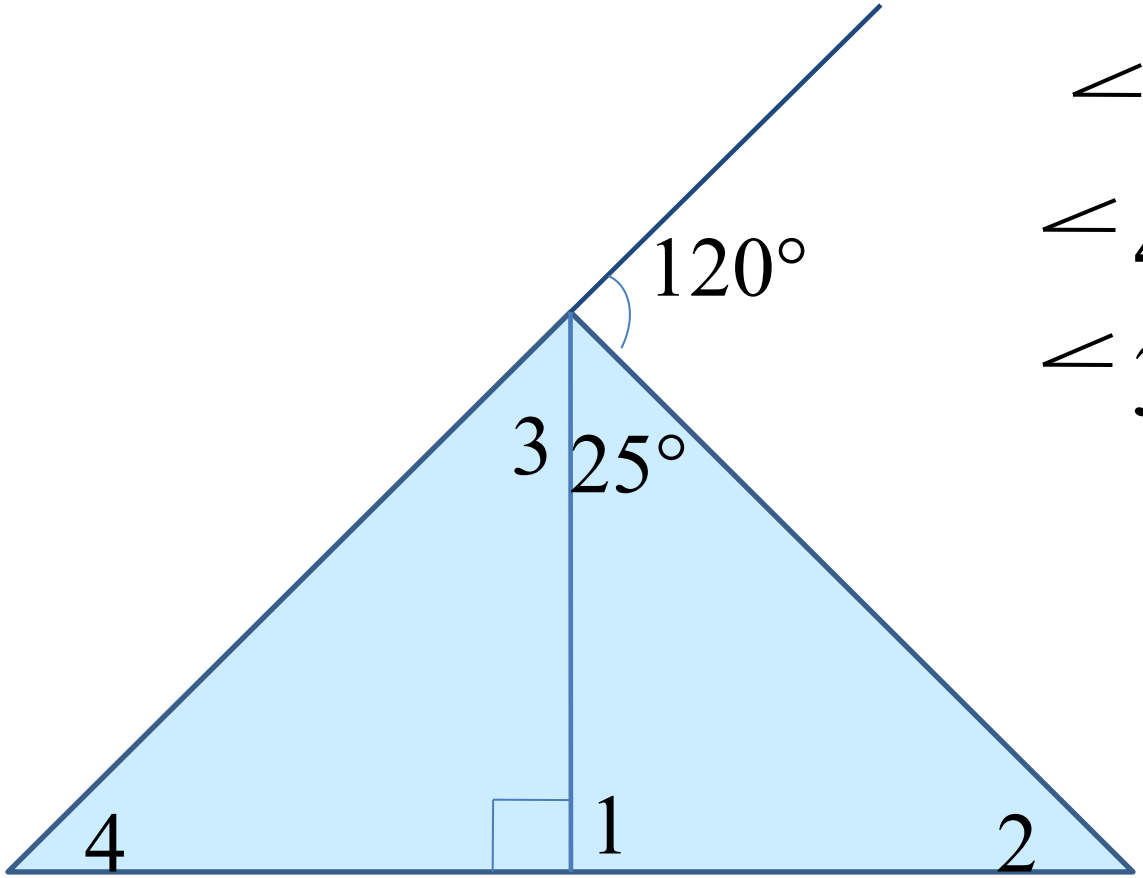

$\angle 1 = 90°$

$\angle 2 = 65°$

$\angle 4 = 55°$

$\angle 3 = 35°$

Назовите прямоугольные треугольники и заполните таблицу

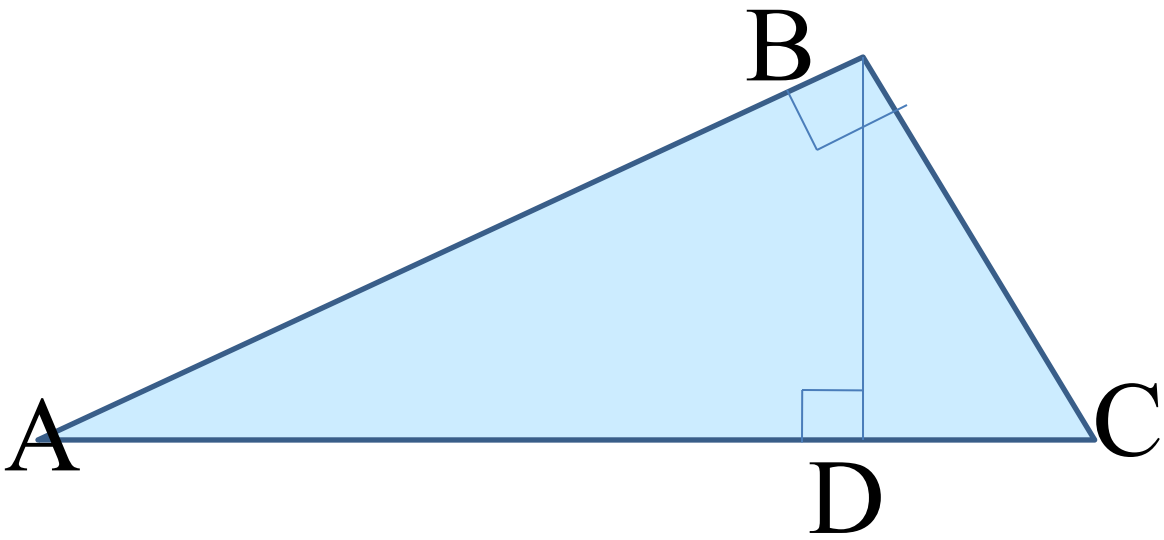

Треугольник	Гипотенуза	Катеты
ABC	AC	AB CB
ABD	AB	BD DA
CBD	BC	BD CD

Практическая работа

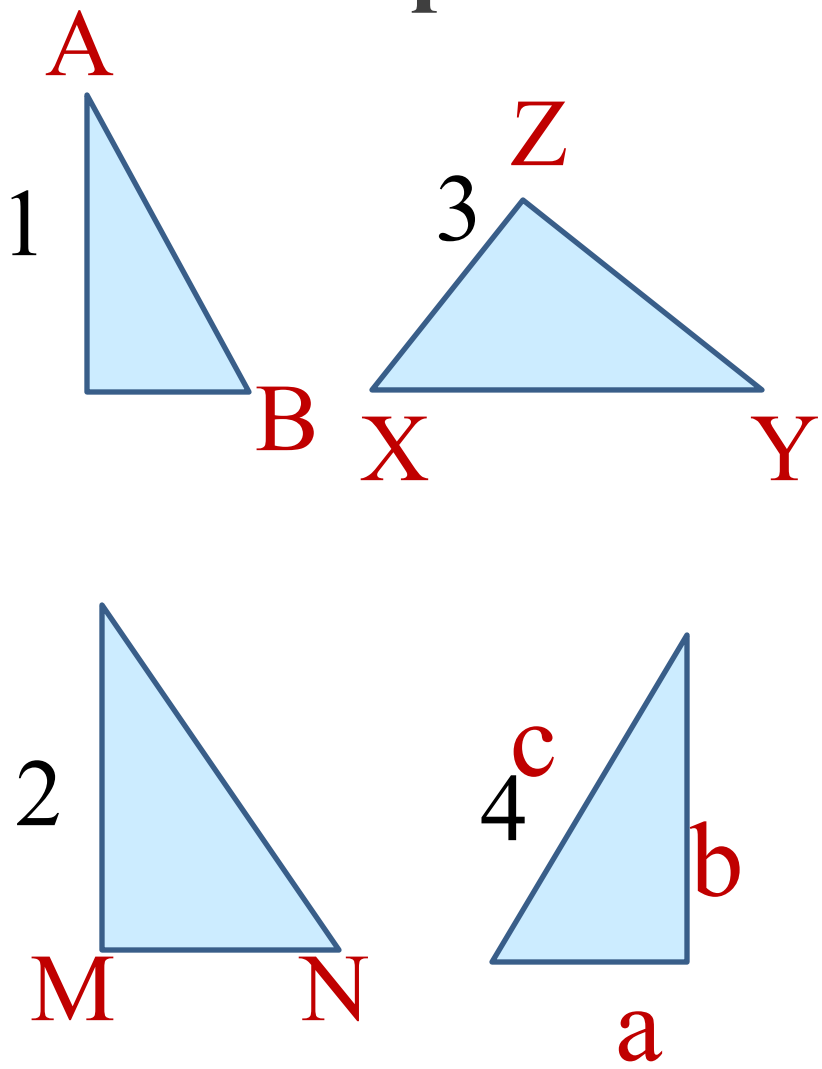

1. Обозначьте гипотенузу AB.
2. Обозначьте катет MN.
3. Обозначьте гипотенузу XY и катет XZ.
4. Обозначьте гипотенузу c и катеты a и b.

Признак равенства прямоугольных треугольников (по двум катетам)

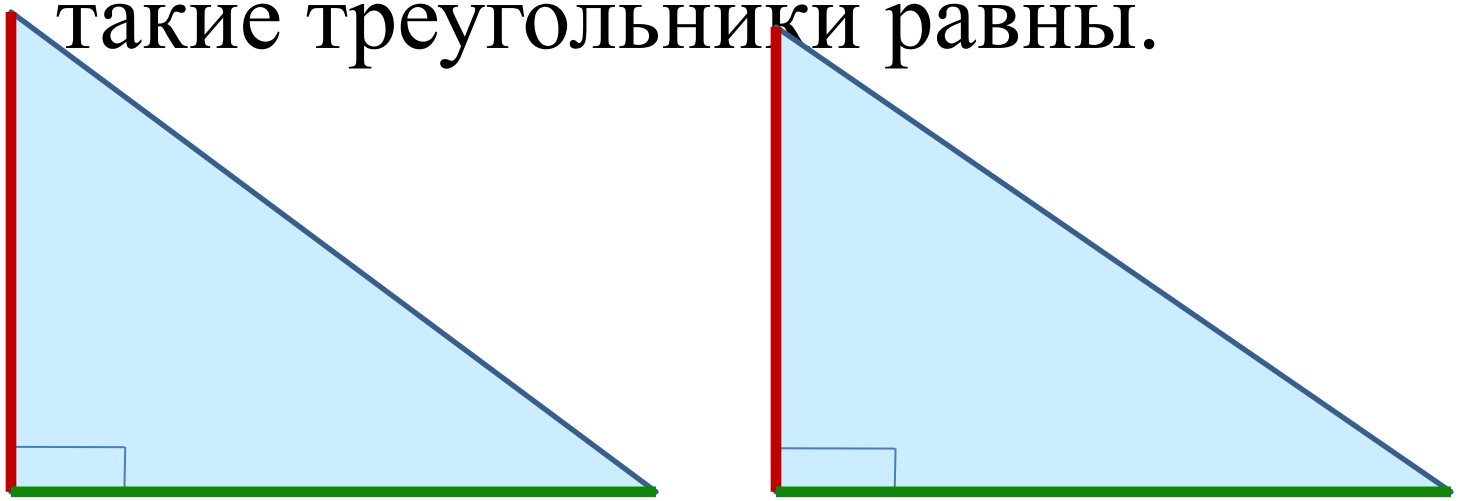

- Если два катета одного прямоугольного треугольника соответственно равны двум катетам другого треугольника, то такие треугольники равны.

Признак равенства прямоугольных треугольников

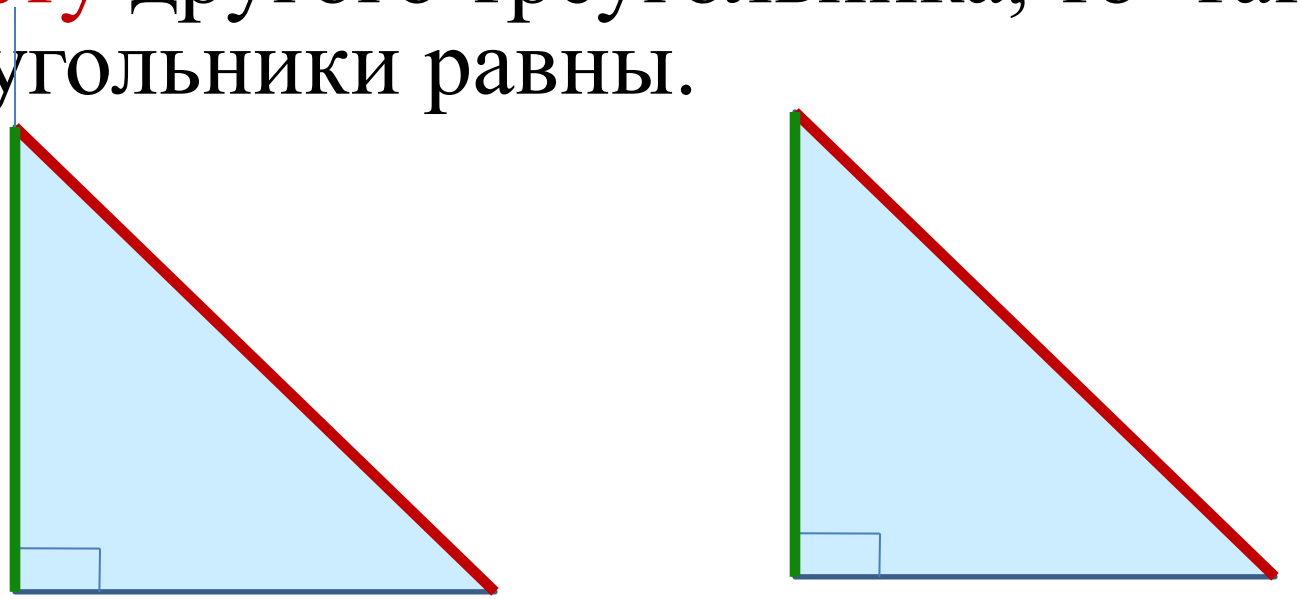

(по гипотенузе и катету)

- Если гипотенуза и катет одного прямоугольного треугольника соответственно равны гипотенузе и катету другого треугольника, то такие треугольники равны.

Признак равенства прямоугольных треугольников (по катету и прилежащему углу)

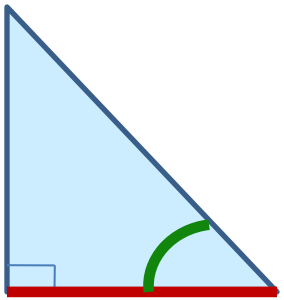

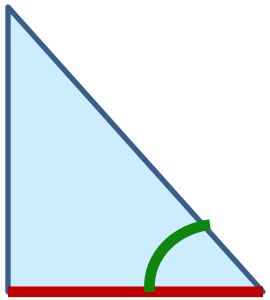

- Если катет и прилежащий угол одного прямоугольного треугольника соответственно равны катету и прилежащему углу другого треугольника, то такие треугольники равны

Признак равенства прямоугольных треугольников (по катету и противолежащему углу)

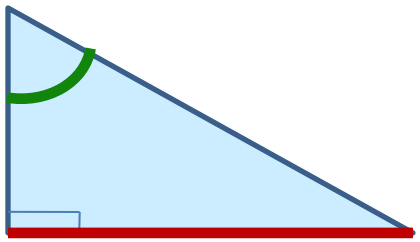

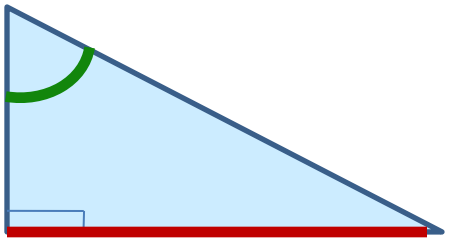

- Если катет и противолежащий угол одного прямоугольного треугольника соответственно равны катету и противолежащему углу другого треугольника, то такие треугольники равны

Признаки равенства прямоугольных треугольников

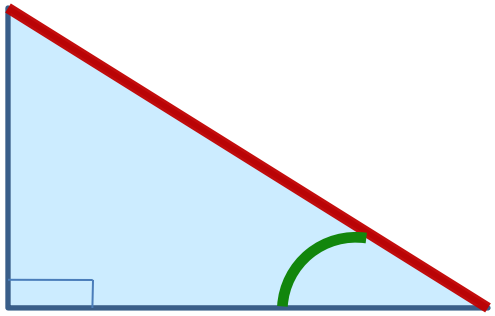

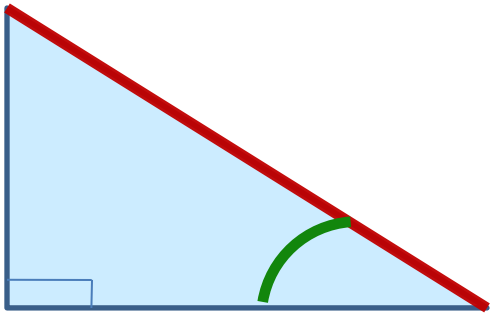

(по гипотенузе и острому углу)

- Если гипотенуза и острый угол одного прямоугольного треугольника соответственно равны гипотенузе и острому углу другого треугольника, то такие треугольники равны

Найдите равные прямоугольные треугольники

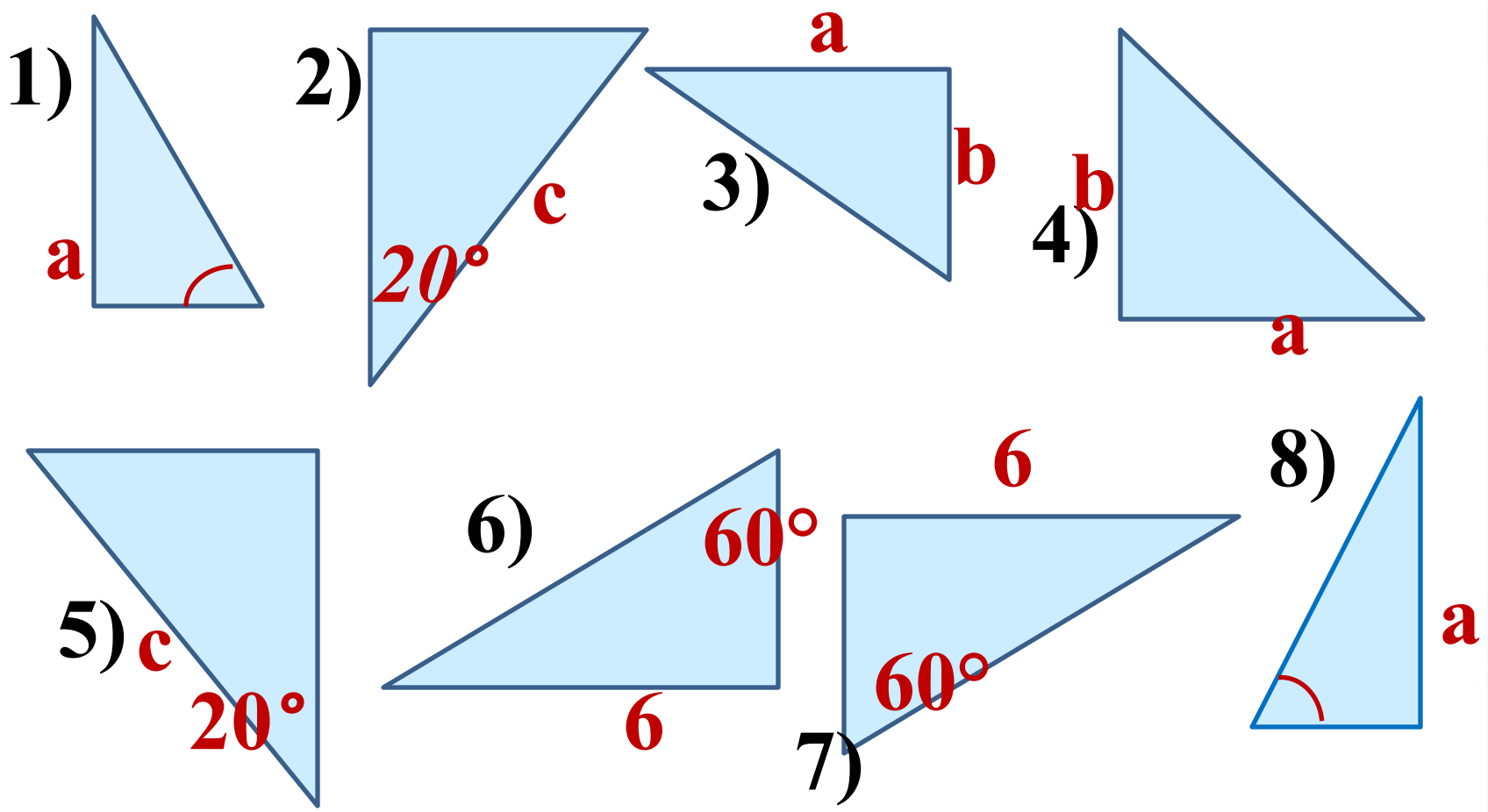

ОТВЕТ: 1 и 8; 3 и 4; 6 и 7; 2 и 5.

Определите признаки равенства прямоугольных треугольников

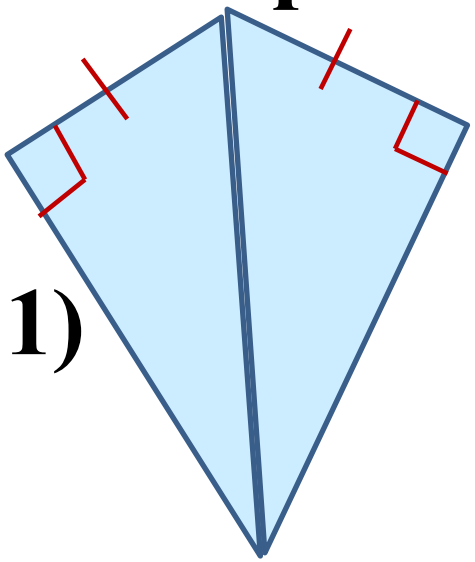

1 вариант

1)

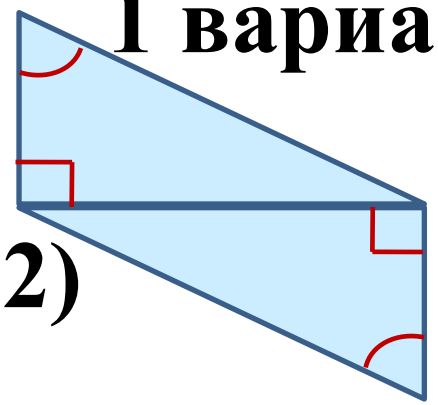

2)

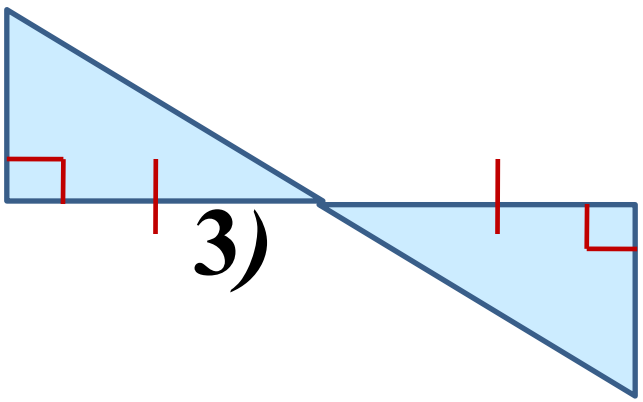

3)

2 вариант

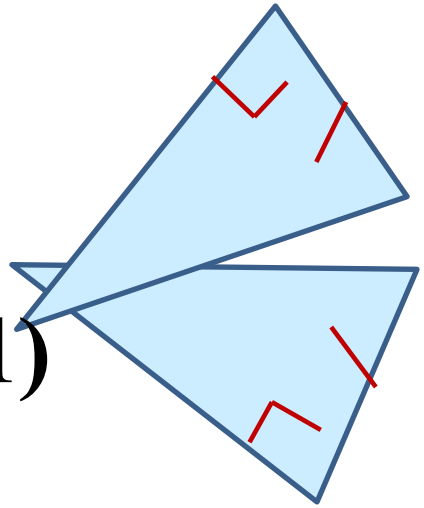

1)

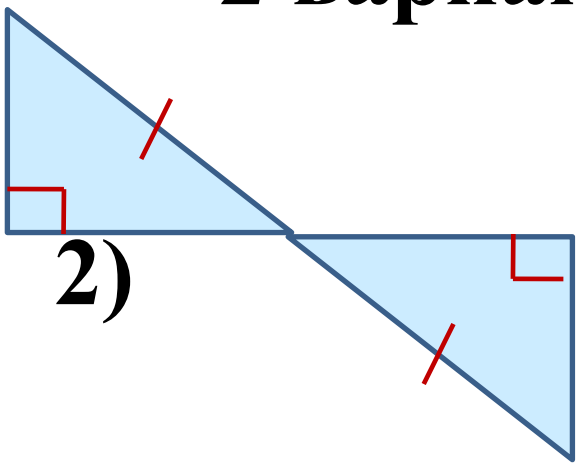

2)

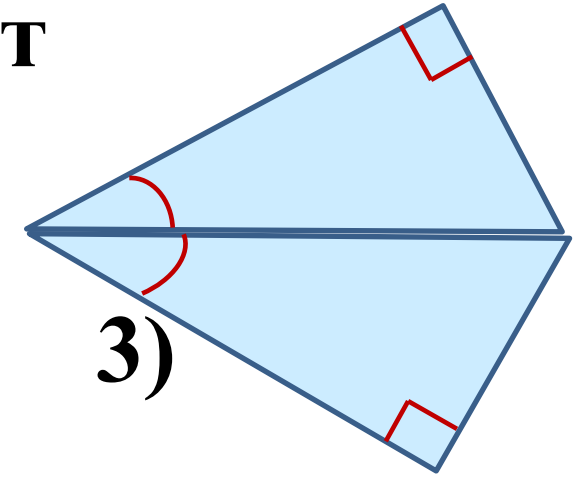

3)

РЕФЛЕКСИЯ

НА УРОКЕ

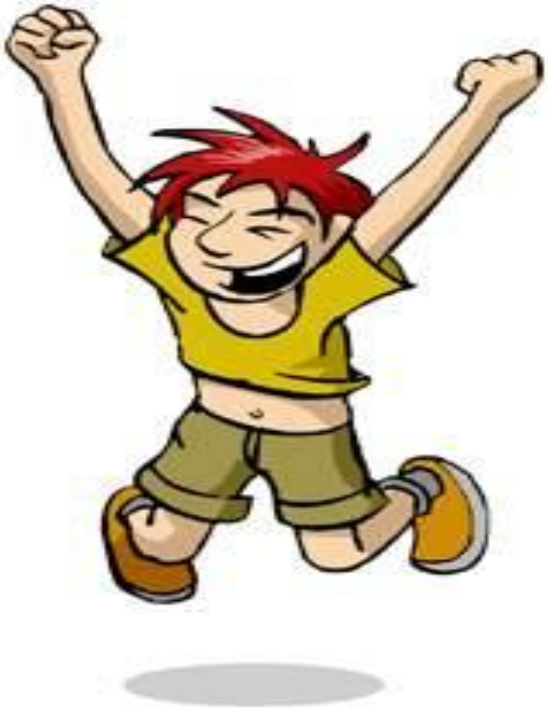

- Я узнал…
- Я научился…
- Мне понравилось…
- Я затруднялся…
- Моё настроение…

Оцени свои успехи!

ф. и._____

Урок прошёл удачно: я активно участвовал в работе класса, с заданиями справлялся успешно. Я очень доволен собой!

Сегодня на уроке не все задания оказались такими уж лёгкими. Мне было трудно, но я справился. Я вполне доволен собой!

Задания на уроке оказались слишком трудными. Мне нужна помощь!