Prezentacii.com

Прямоугольный параллелепипед. Куб.

Новикова Ольга Геннадиевна.
Учитель математики ГОУ СОШ
№ 531 г. Москвы

Прямоугольный параллелепипед, куб

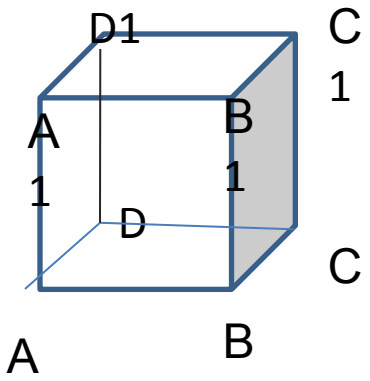

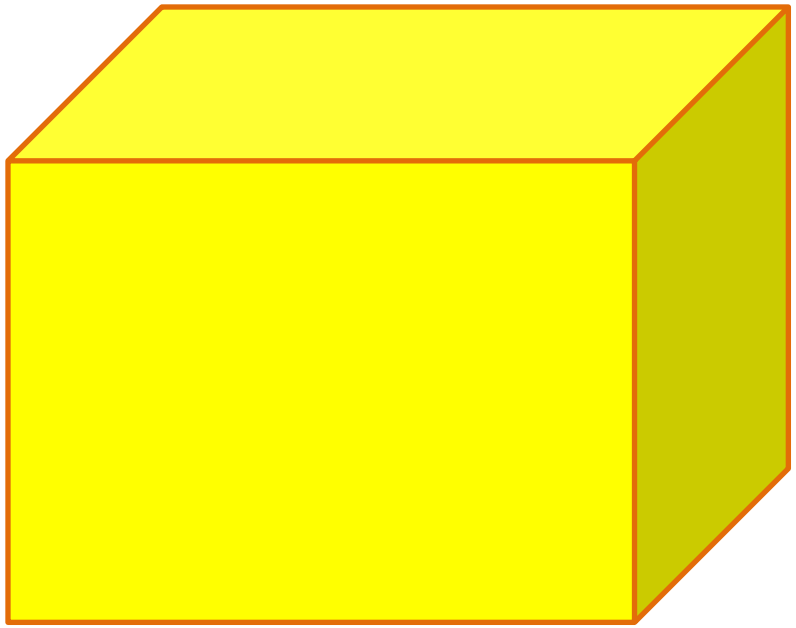

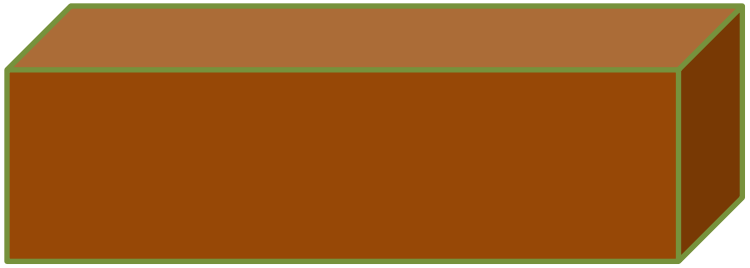

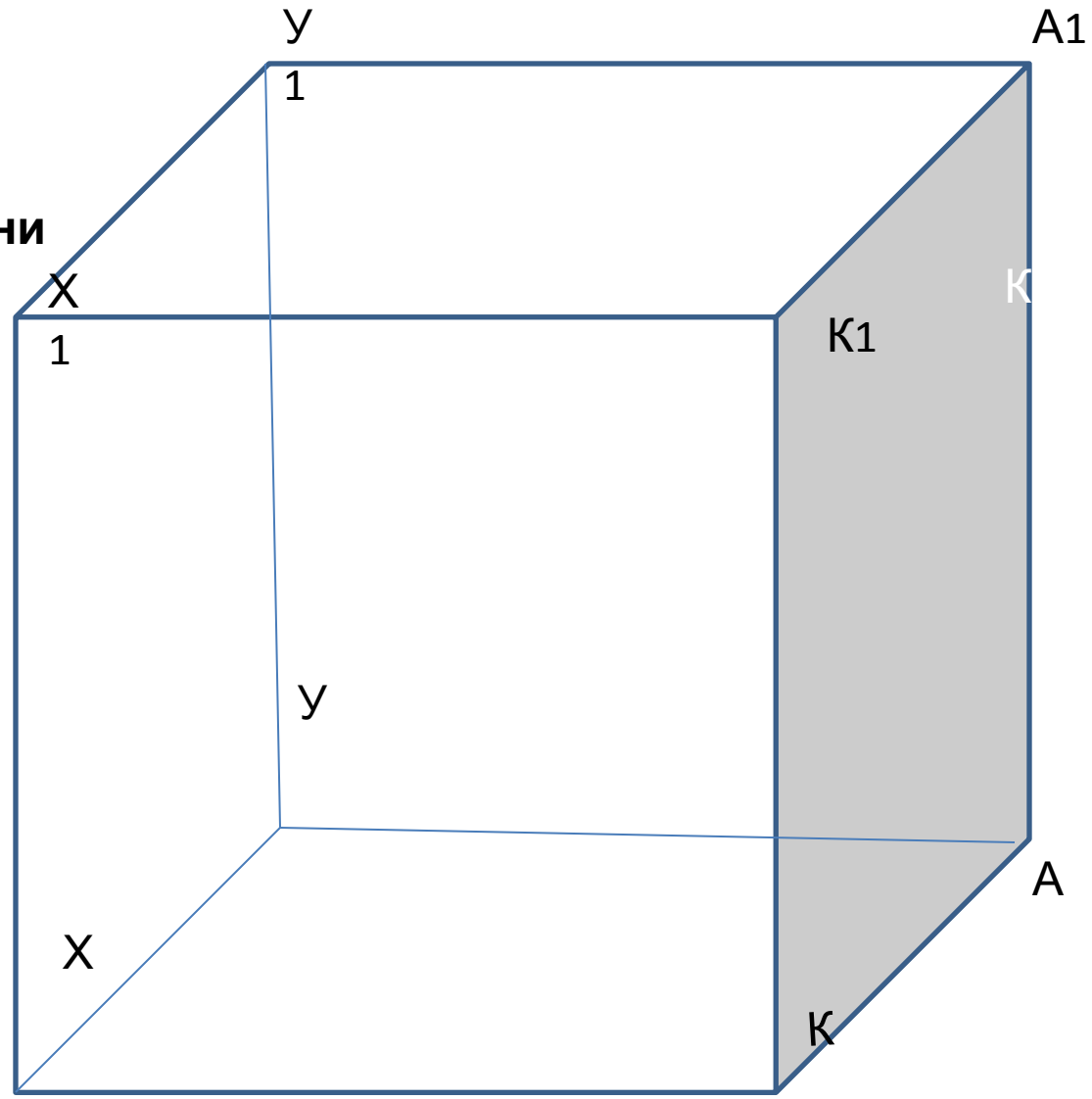

Х,Х*1* – вершины *(8)*

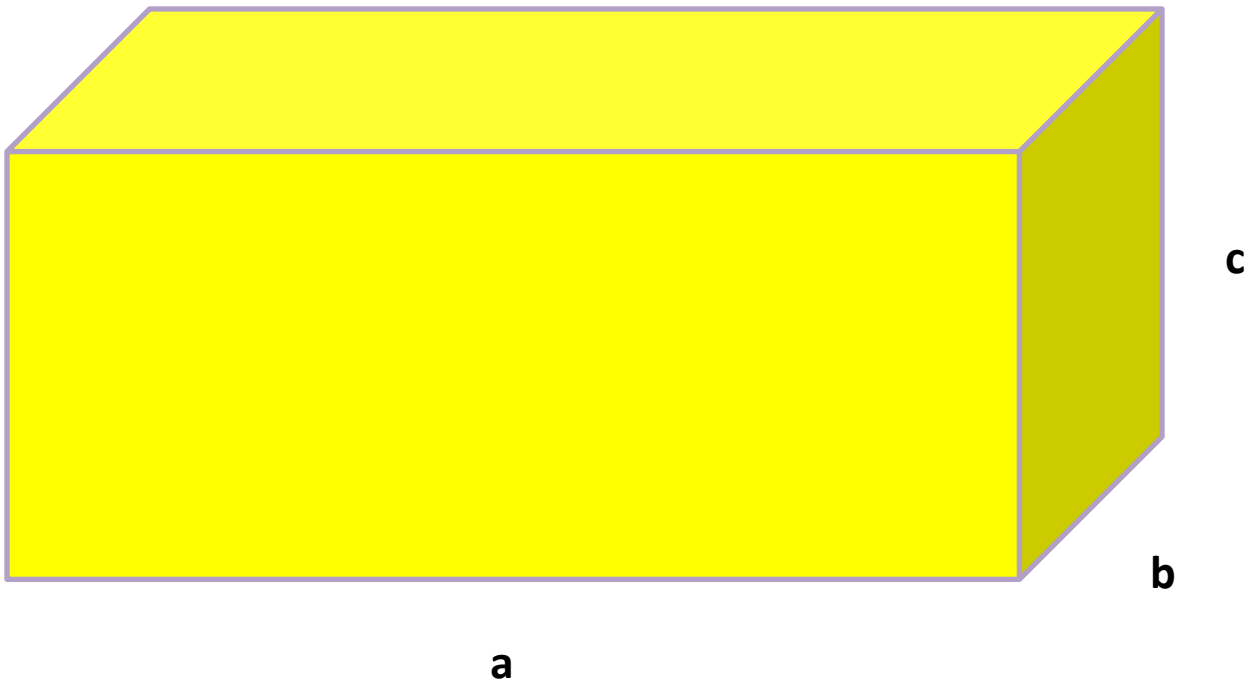

ХК,КК*1*- рёбра *(12)*
ХХ*1*К*1*К, ХХ*1*У*1*-грани *(6)*

$$\mathcal{V} = abc$$

$$\mathcal{L} = 4a + 4b + 4c$$

$$S = 2ab + 2bc + 2ac$$

$$\mathcal{V}=a^3$$

$$\mathcal{S}=6a^2$$

$$\mathcal{L}=12a$$

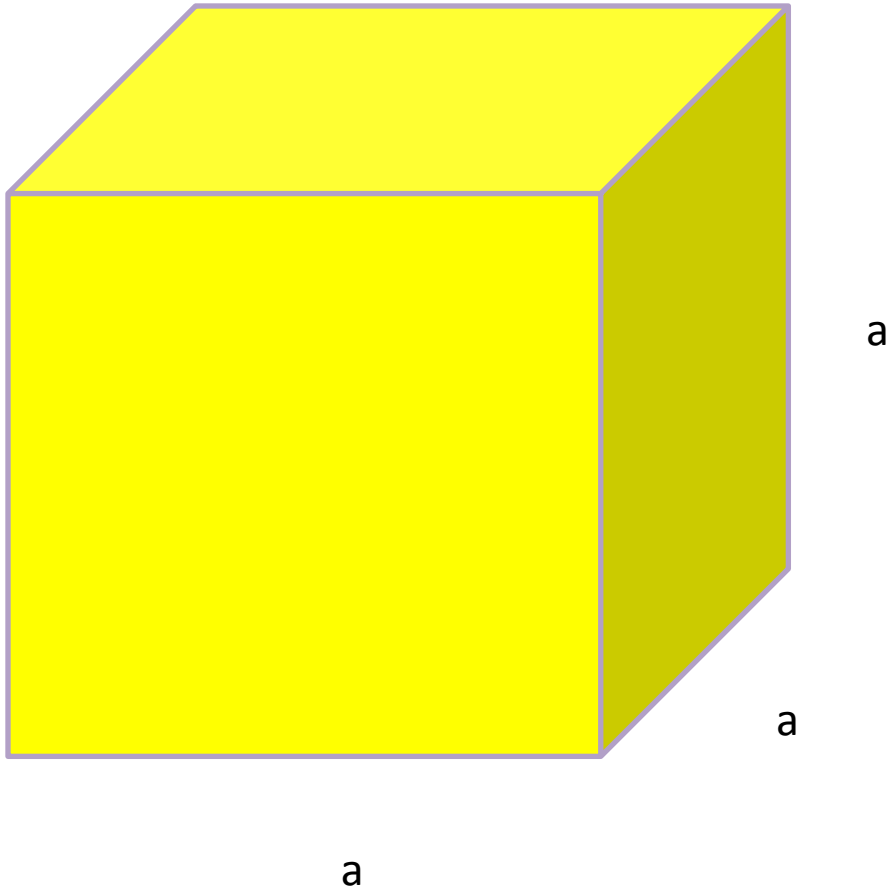

$\mathcal{V}$?

$\mathcal{S}$?

$\mathcal{L}$?

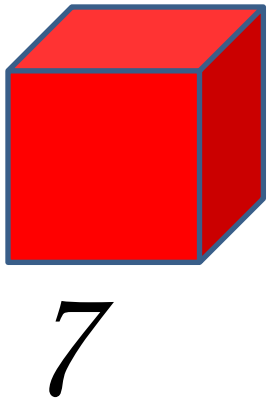

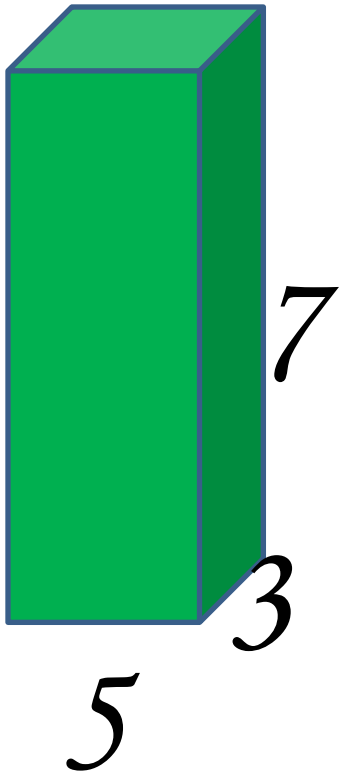

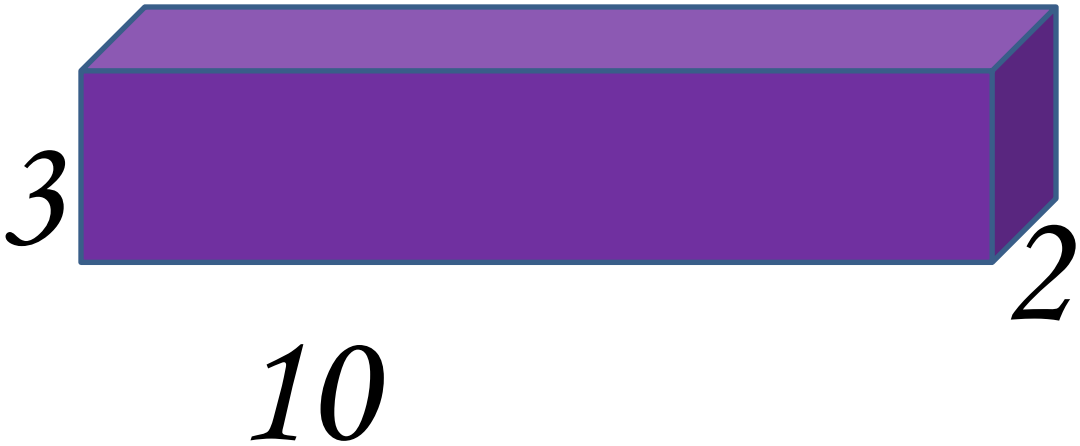

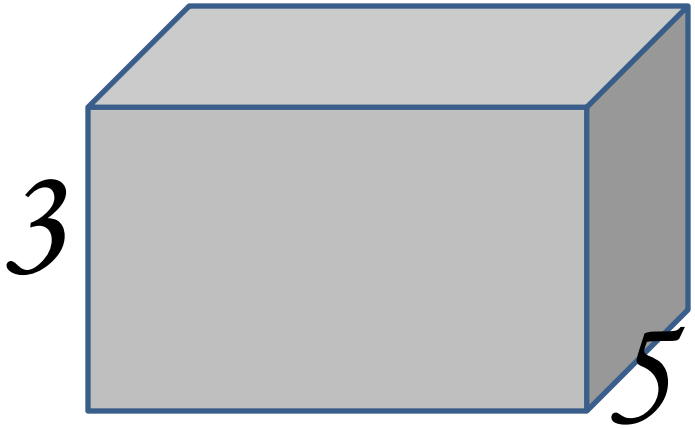

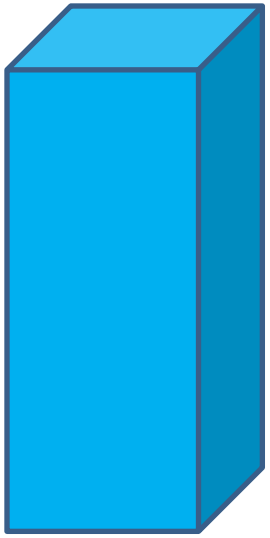

$V = 90$ м^3

Найдите площадь стен

Найдите S полной поверхности, если нижняя грань – квадрат со

Prezentacii.com

1 вариант

1.Найдите объём куба с ребром 7дм.

2.Найдите объём прямоугольного параллелепипеда, если длина 4см,
ширина 2см, высота 3см.

3.Объём спортивного зала 320 м³, высота 4м,длина 10м. Найдите площадь стен.

2 вариант

1.Найдите объём куба с ребром 6см.

2.Найдите объём прямоугольного параллелепипеда, если длина 5см, ширина 2см,
высота 3см.

3.Объём комнаты 105м³, высота комнаты 3м, ширина 5м. Найдите площадь стен.