РЕШЕНИЕ ЗАДАЧ ПО ТЕМЕ «ПРЯМЫЕ НА ПЛОСКОСТИ И В ПРОСТРАНСТВЕ»

Учитель математики
Кировской МБОУ
Ткачук Н. П.

План урока

- 1. повторение изученного материала.
- 2. решение задач по готовым рисункам-слайдам.
- 3. решение задач по «рабочим тетрадям»
- 4. подведение итогов урока.
- Цель: закрепление изученного материала и систематизация знаний. в решении задач

ОПРОС -ПОВТОРЕНИЕ

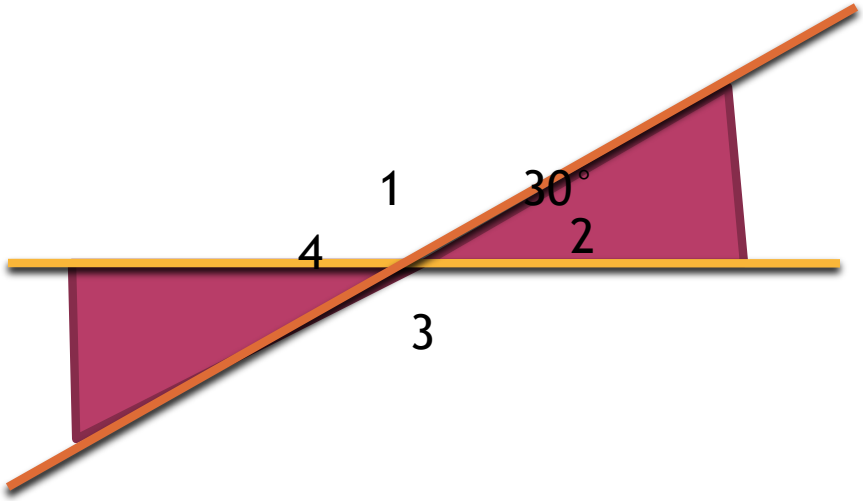

- Какие взаимоотношения прямых вам известны?
- Назвать по рисунку полученные углы, их градусную меру.

- Пересекающиеся
- Параллельные
- Скрещивающиеся

ОПРОС.

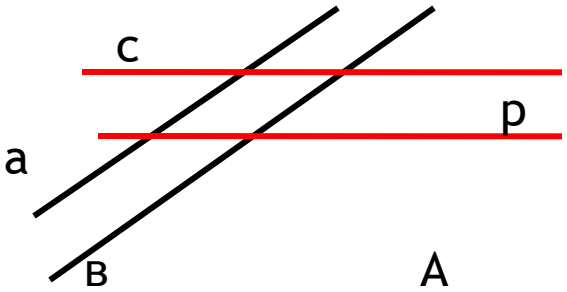

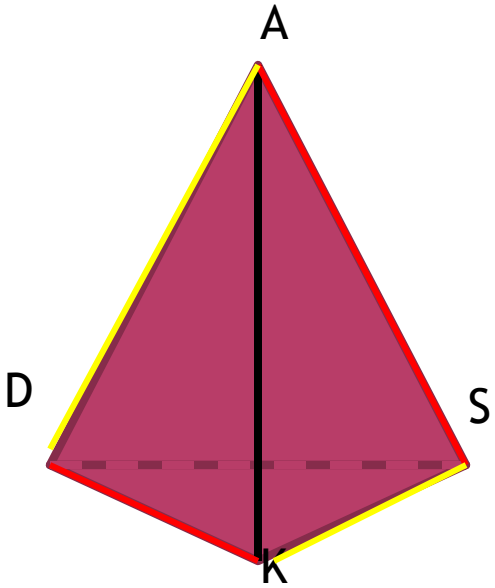

- Какие прямые называются параллельными, назвать по рисунку параллельные прямые.
- Какие прямые называются скрещивающимися, назвать скрещивающиеся прямые.
- Какие прямые называются перпендикулярными?

ГДЕ ВСТРЕЧАЮТСЯ ЭТИ ПРЯМЫЕ В ЖИЗНИ?

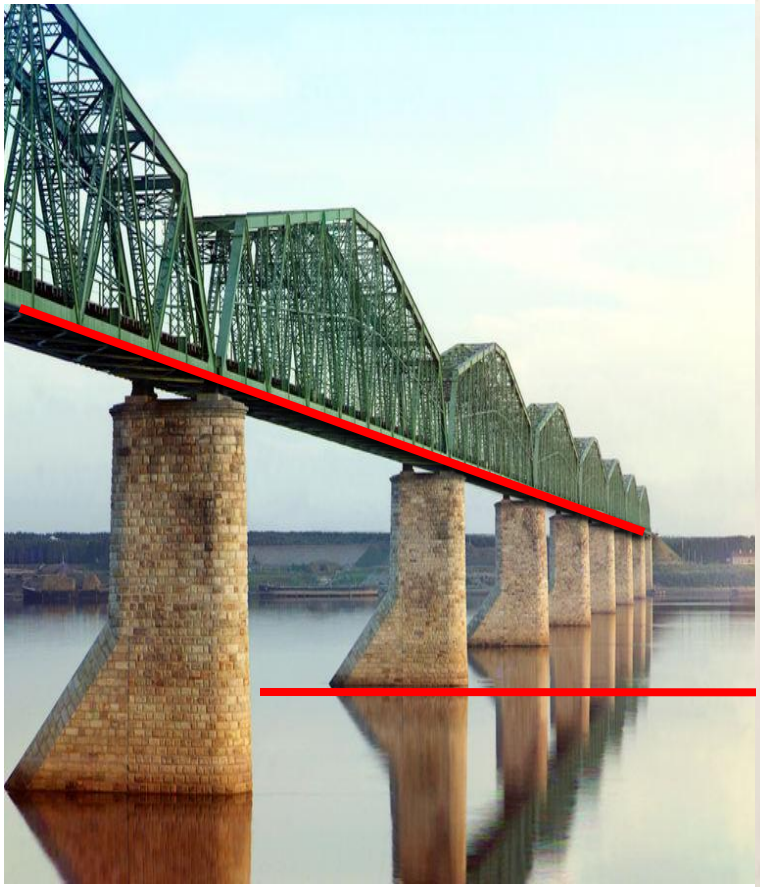

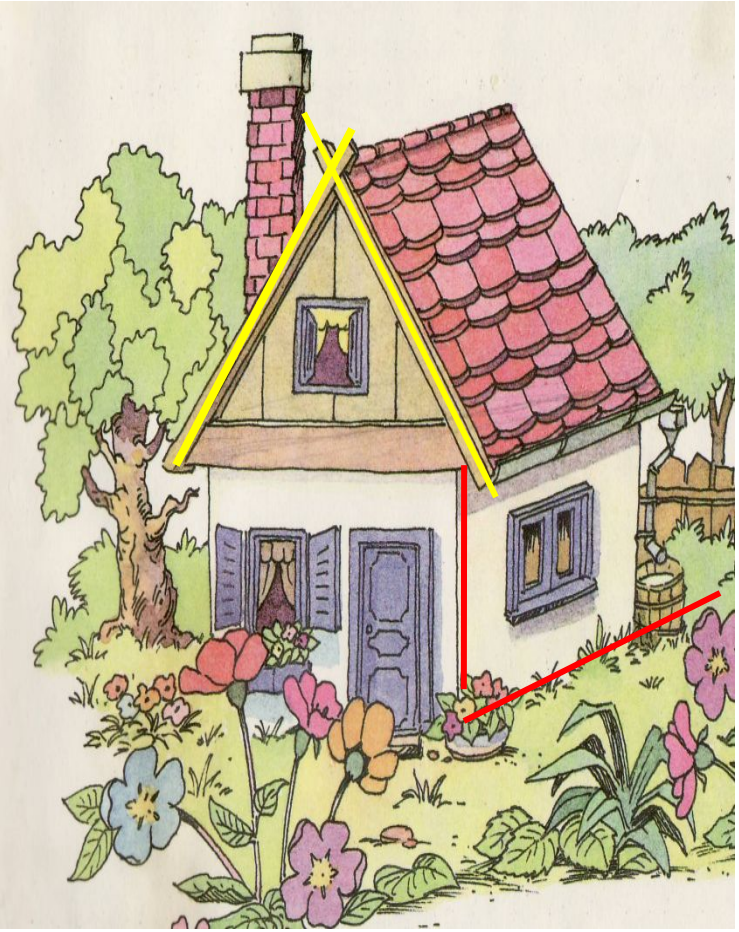

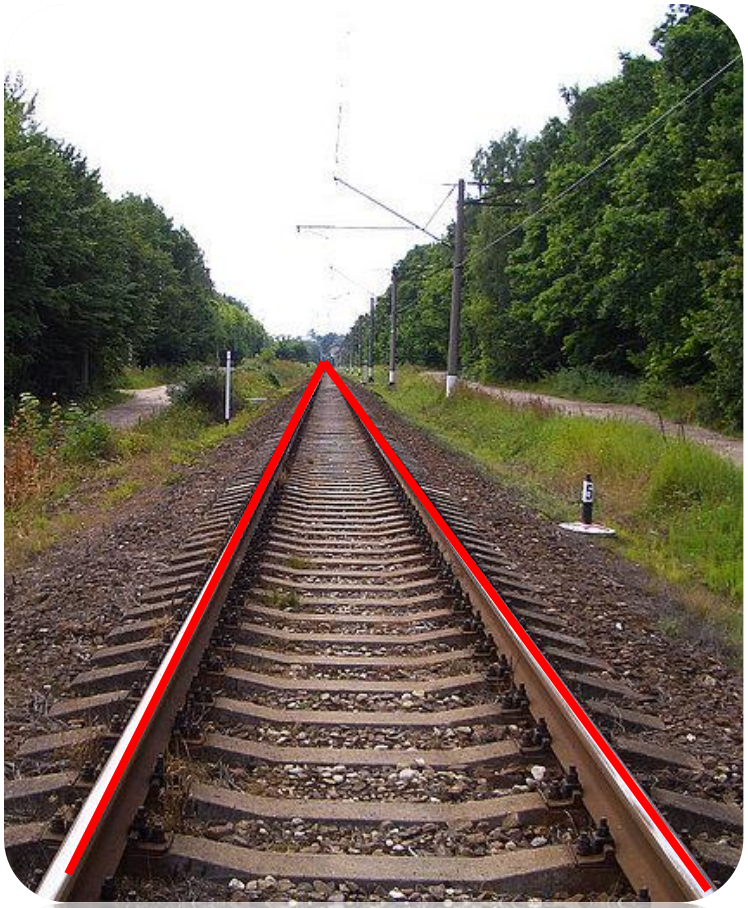

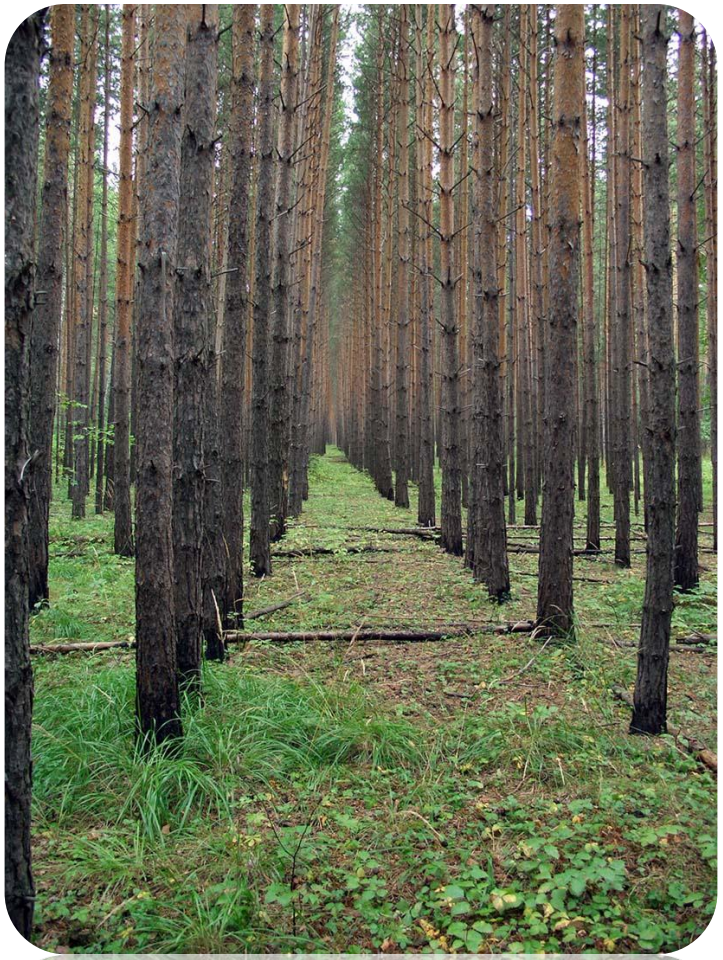

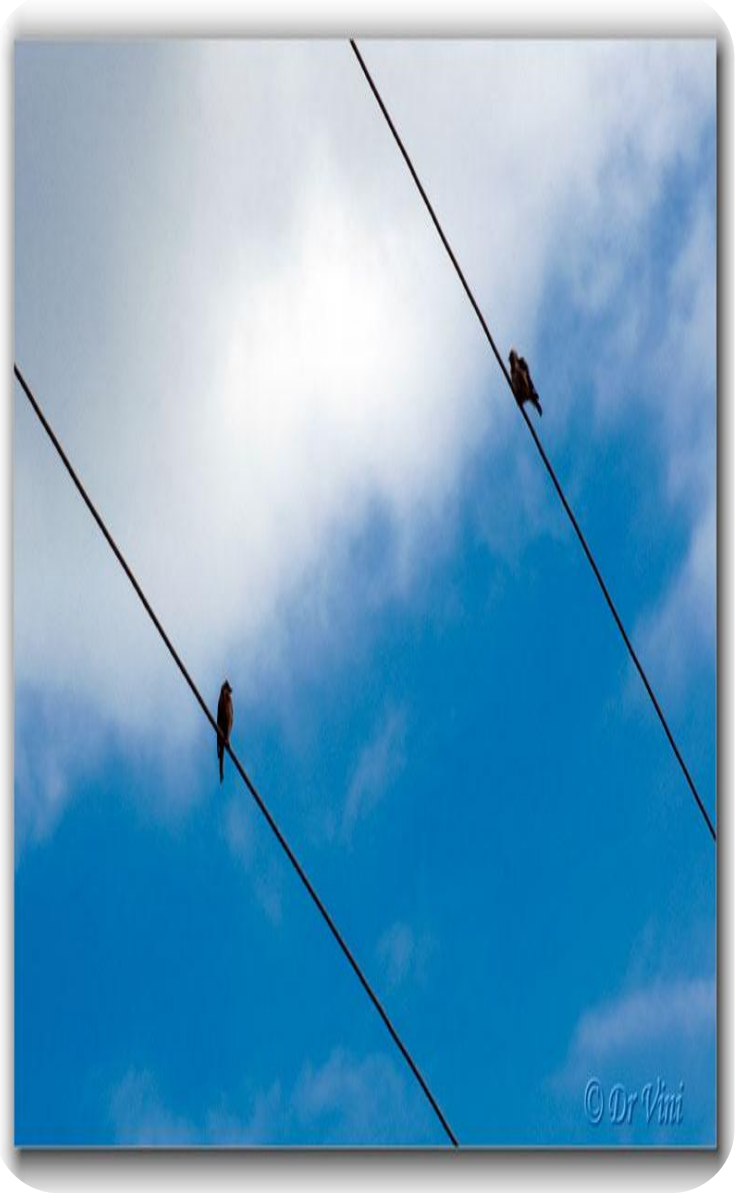
© Dr Vini

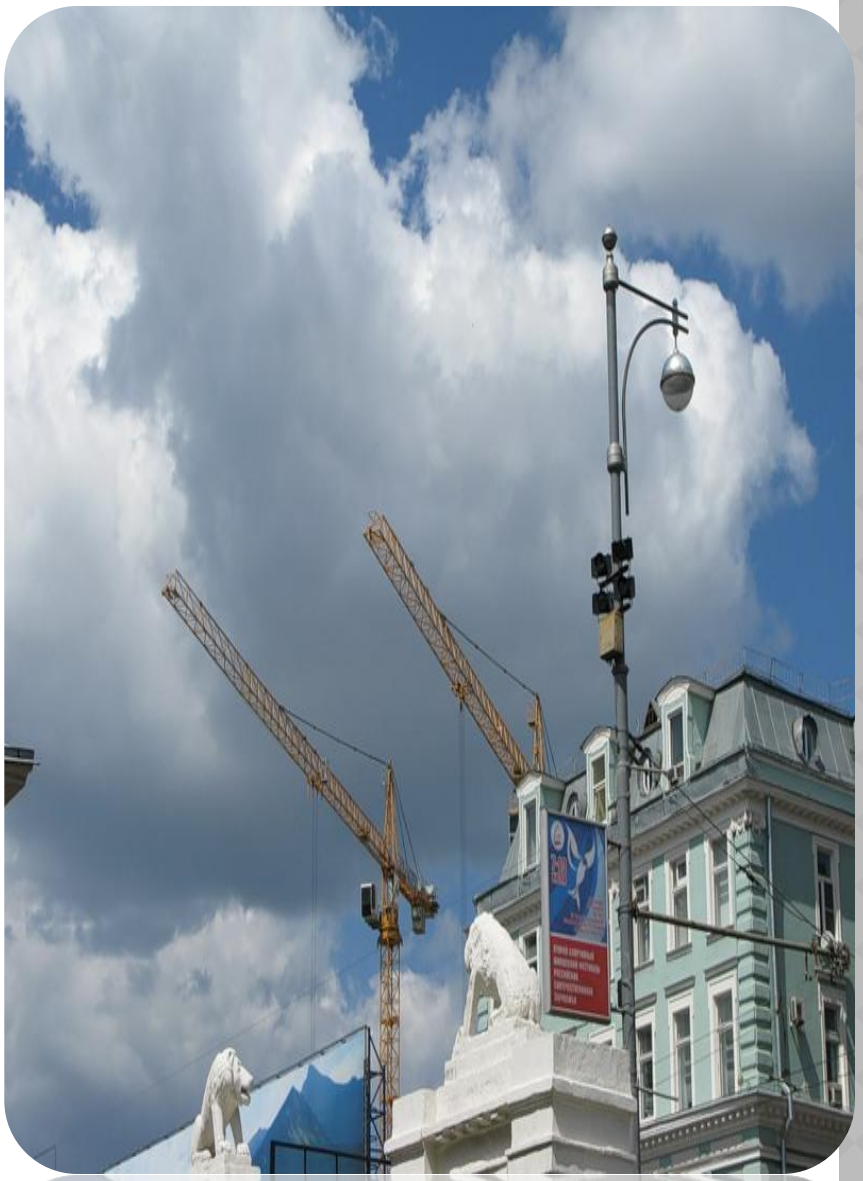

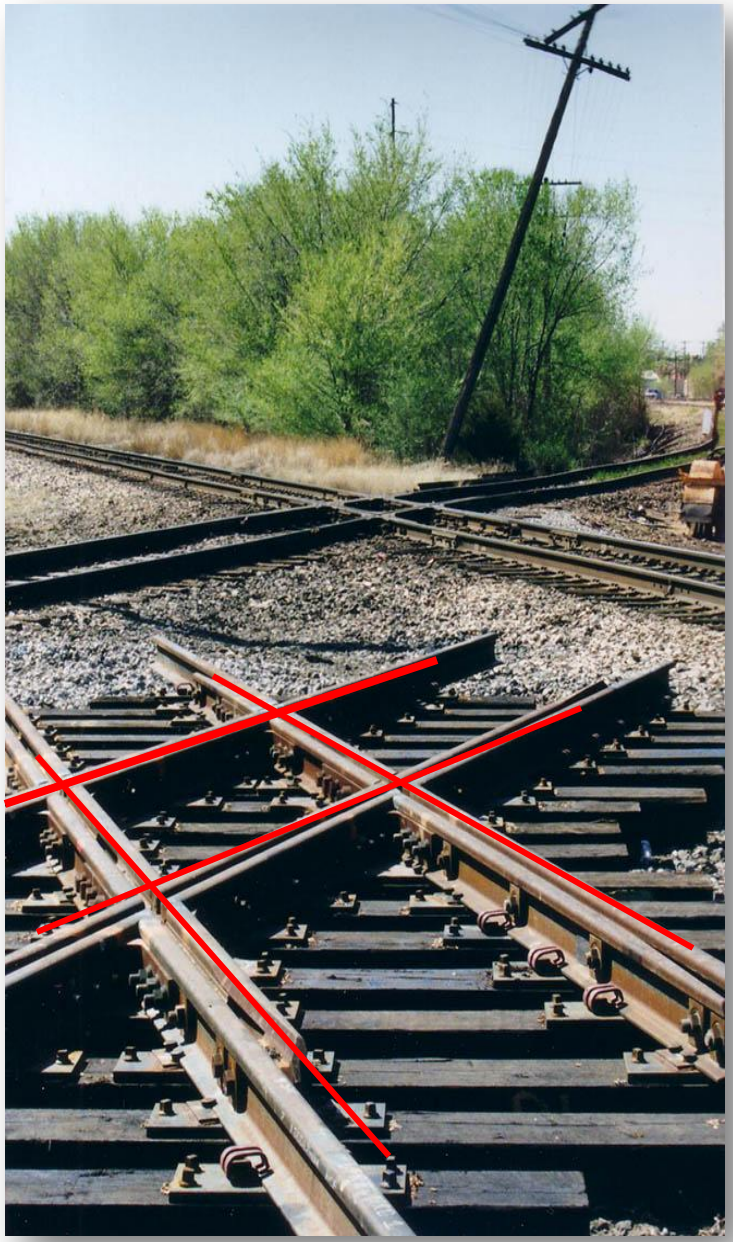

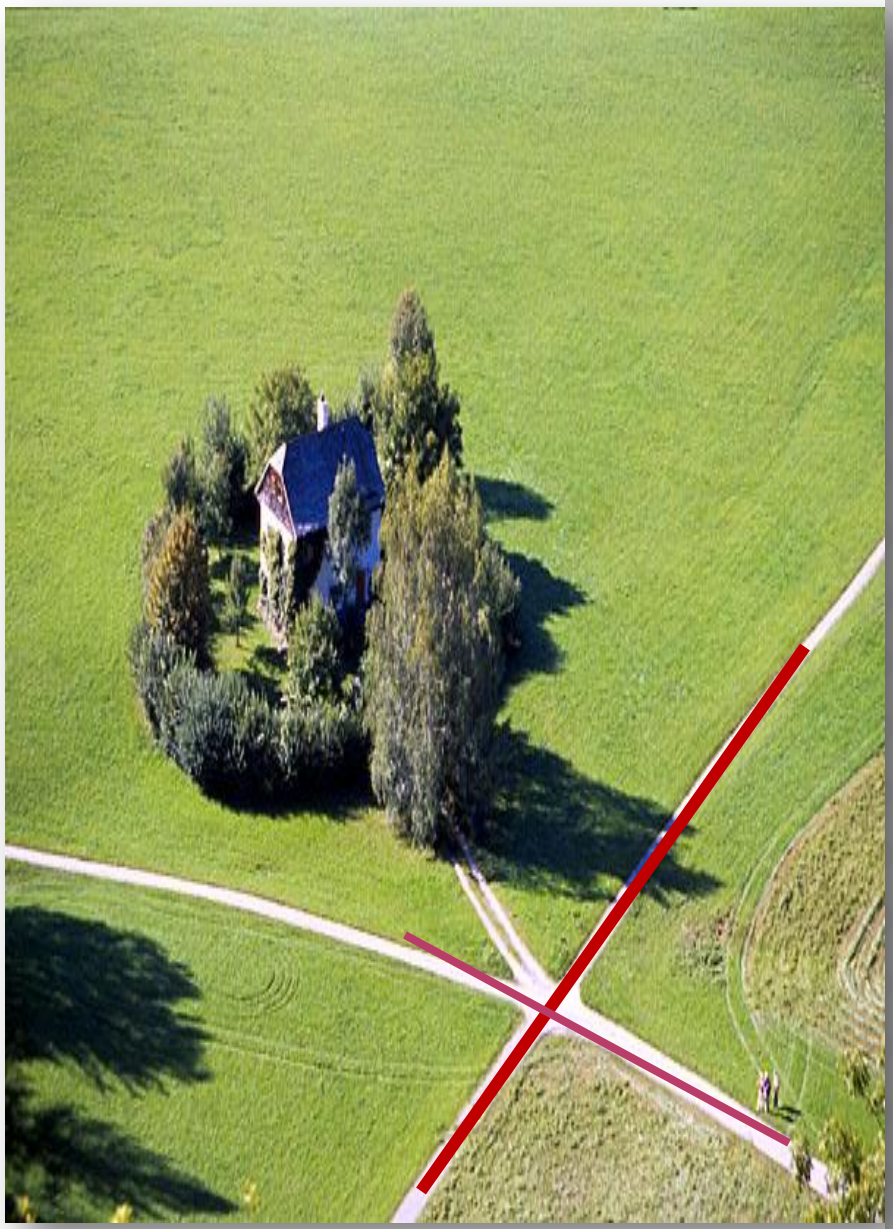

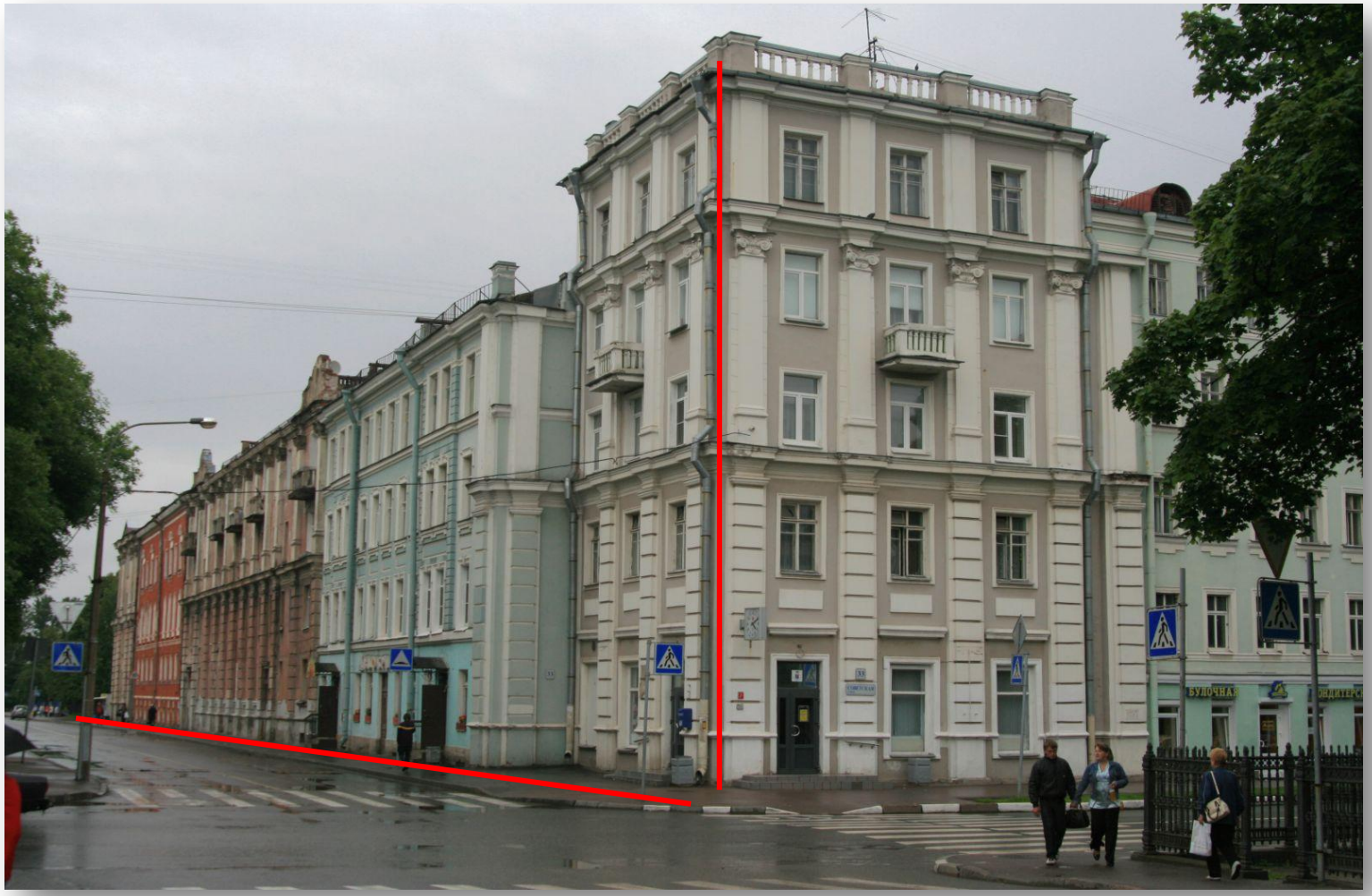
БУЛОЧНАЯ

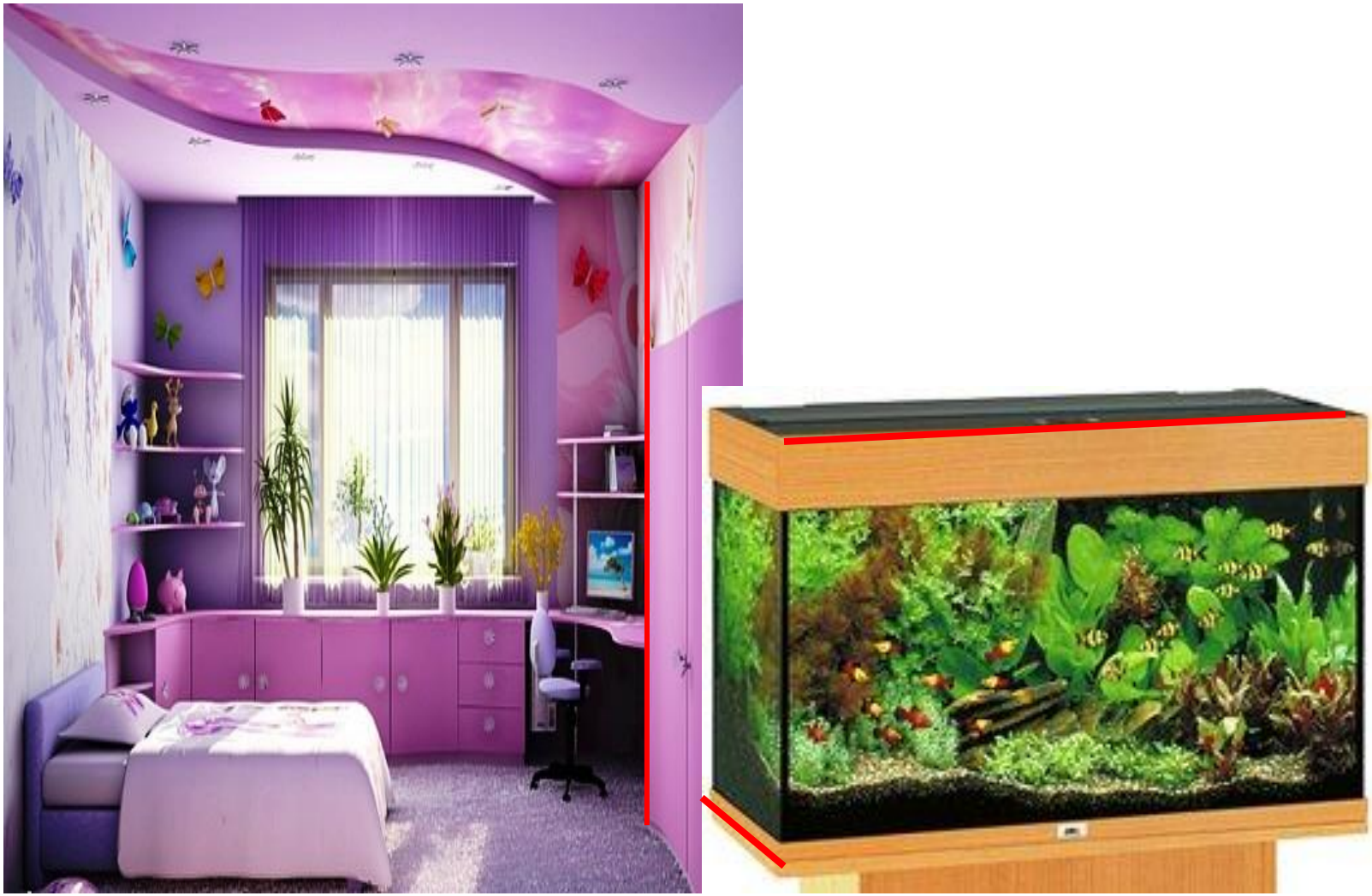

РЕШИТЕ УСТНО

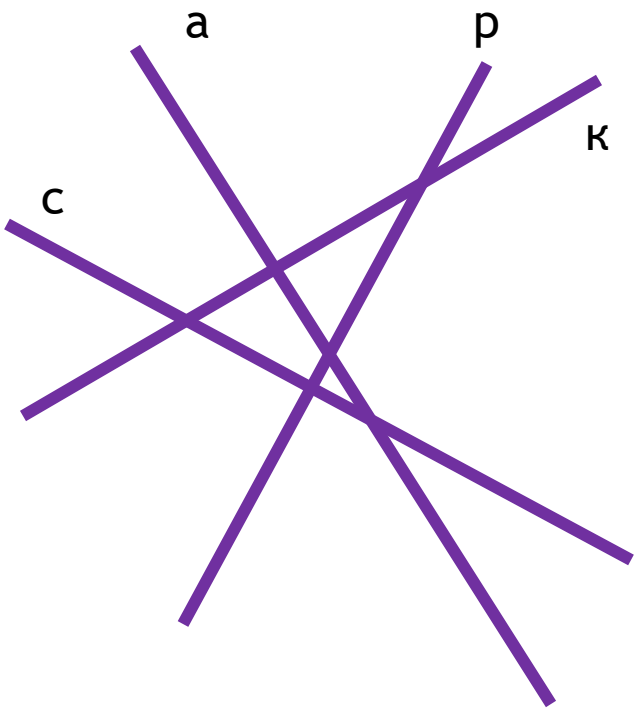

- Назвать по рисунку перпендикулярные прямые.

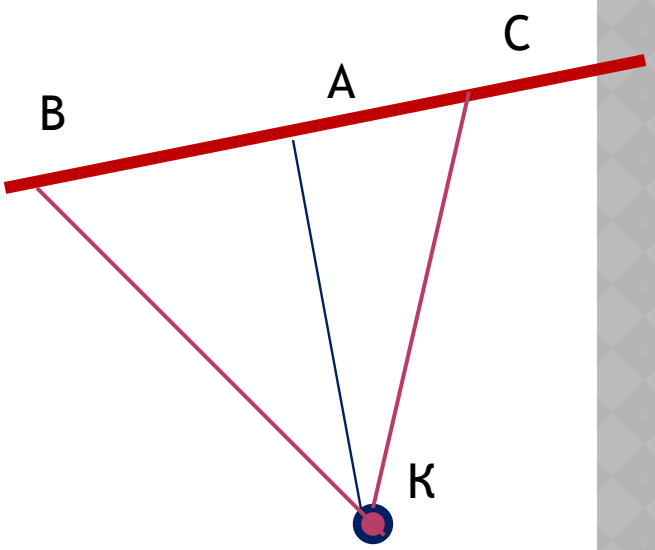

- Как находится расстояние от точки до прямой?
- Найти отрезок который показывает это расстояние.

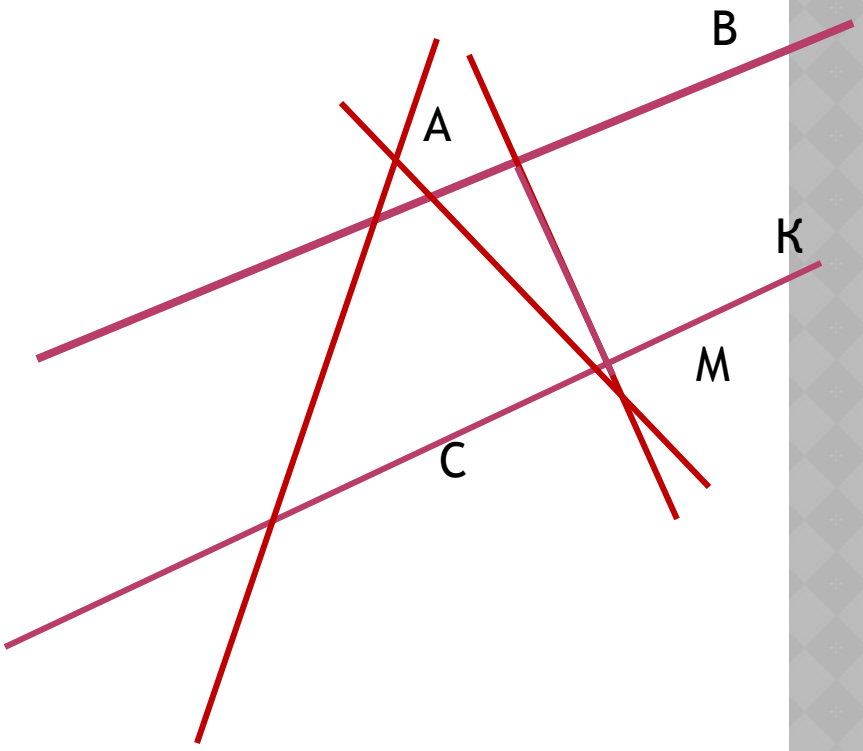

- Как находится расстояние между параллельными прямыми?
- Указать отрезок который будет являться расстоянием между прямыми.

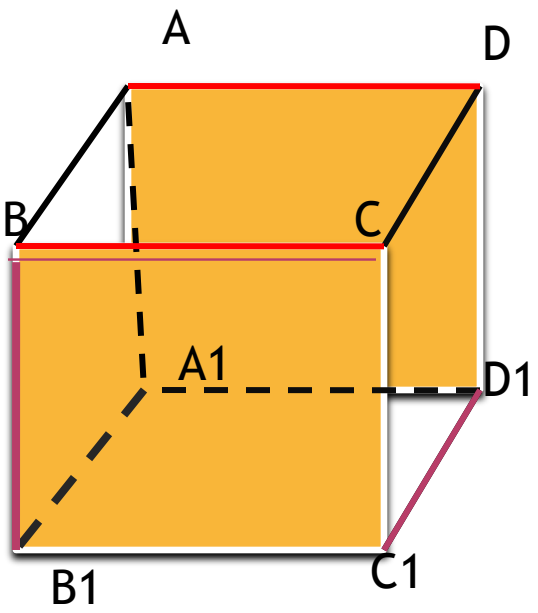

- Назвать ребра параллельные ребру
- AB,
- каким ребрам будет равно расстояние между AB и CD ?
- Как называются ребра AB и AD, BB_1 и B_1A_1, AD и C_1D_1

РЕШИТЬ В КАРТОЧКЕ

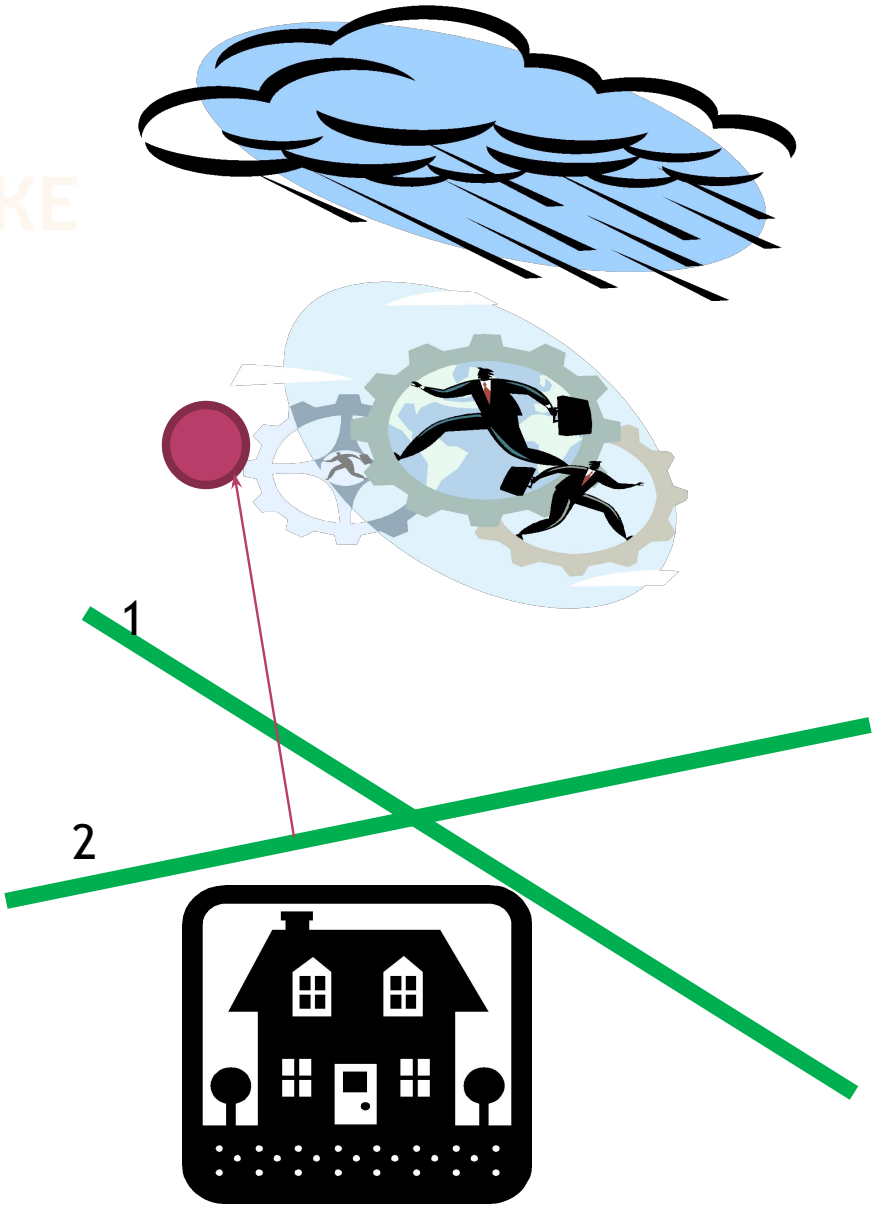

- Мальчик вышел из дома и начался дождь, как ему побыстрее попасть в школу, если ему необходимо пересечь две дороги

ЗАДАЧА -ПРОЕКТ.

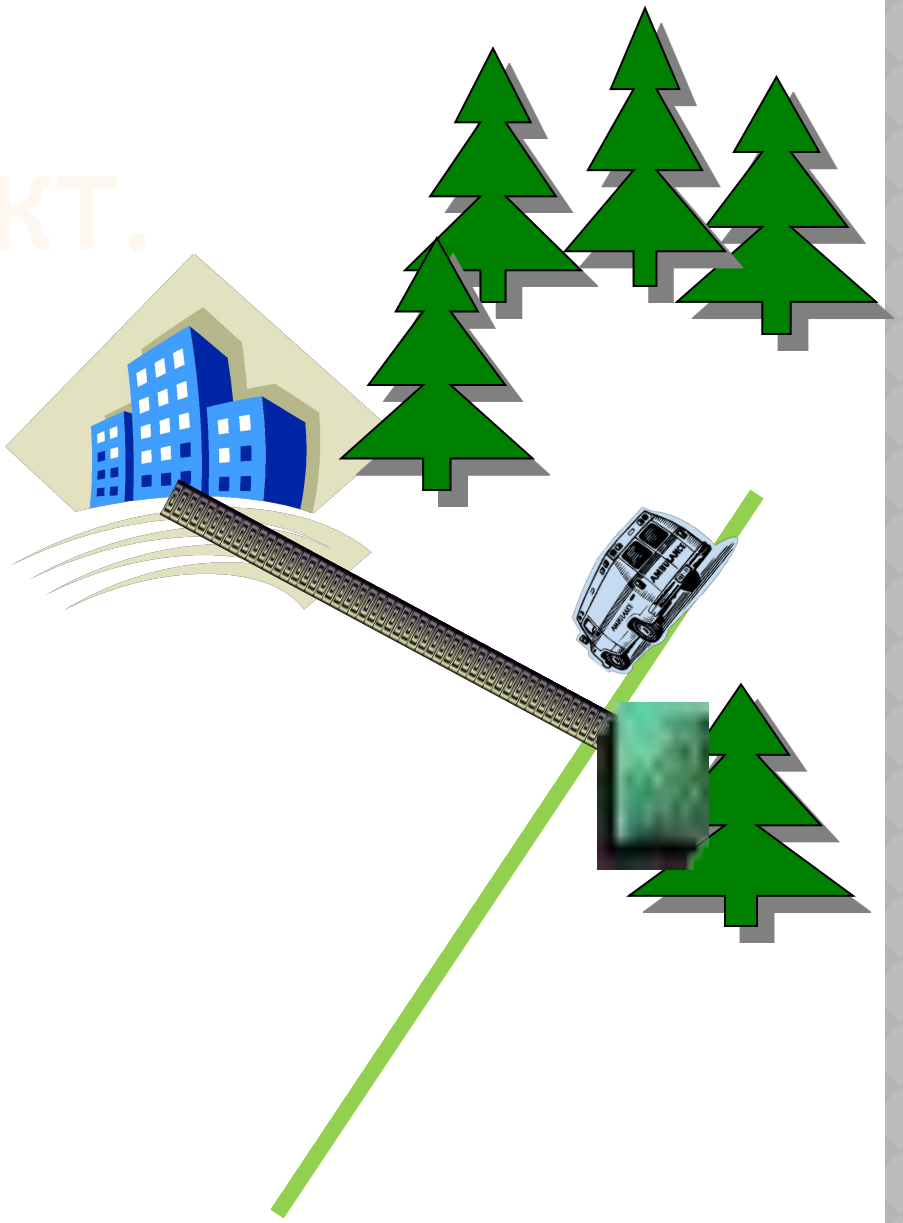

- Изучить местность по рисунку и сделать заключение об эффективности строительства дорожки от школы к проезжей дороге и определить место где удобно будет ребятам садиться в автобус- место остановки.

РЕШЕНИЕ ПО РАБ. ТЕТРАДЯМ.

- стр. 62-63
- № 18
- №21
- № 24 (дополнительно)

Придумай свою задачу на расстояние и дай решить соседу.

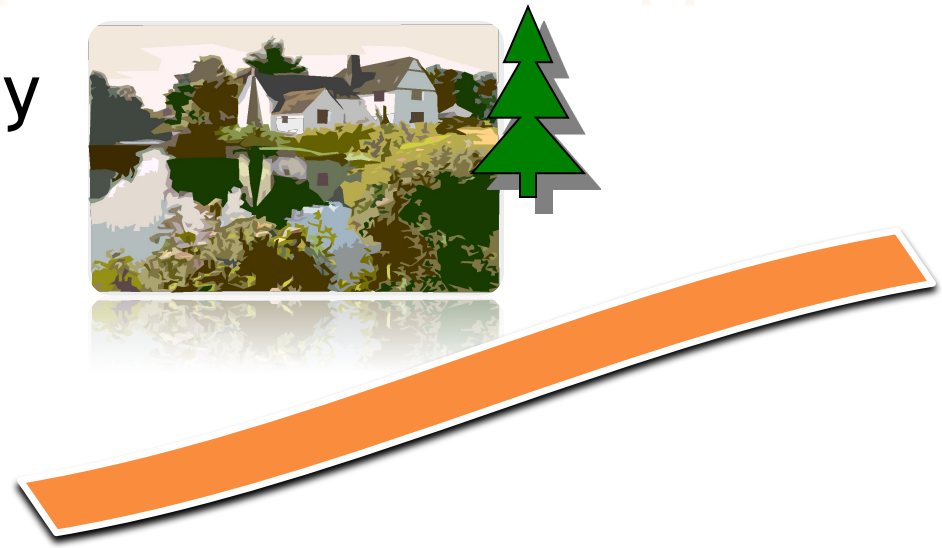

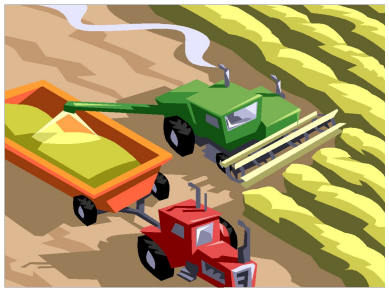

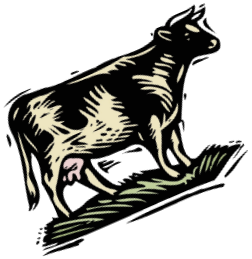

- Придумай задачу по рисунку.

Подведение итогов урока.

Что нового вы узнали на последних уроках?

Вспомним определения:

Параллельных прямых

Перпендикулярных,

Расстояние между предметами.

- Домашнее задание

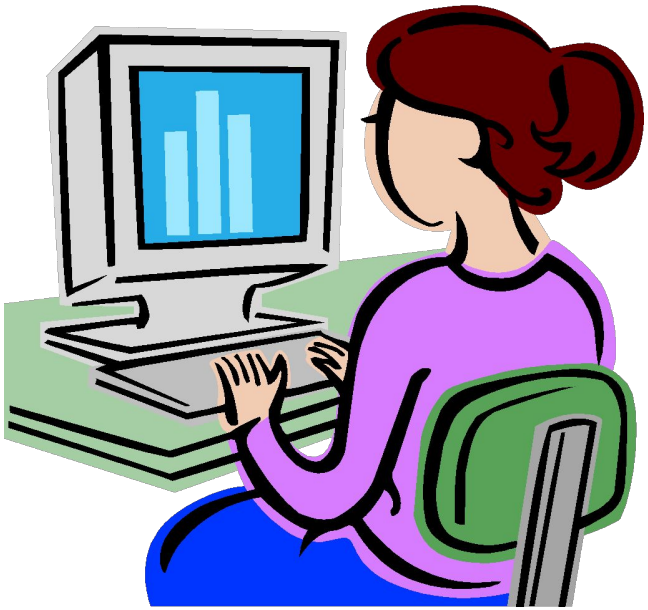

- №187 №188 п.2.1-2.3 читать.

СПАСИБО ЗА УРОК

- Понравился ли вам урок?
- Если
- да- красная рожица.
- Нет- синяя
- Не очень- желтая.

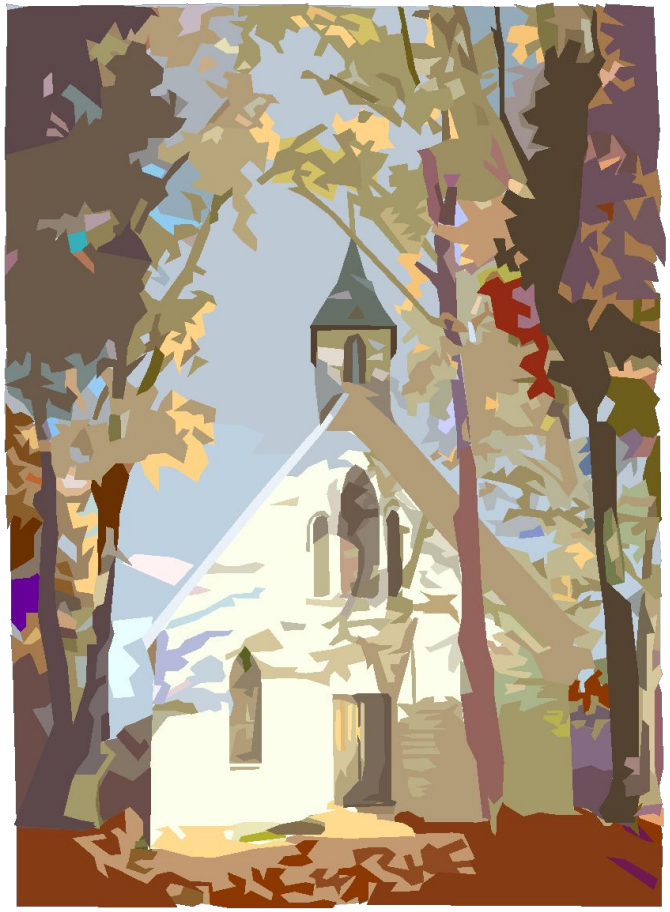