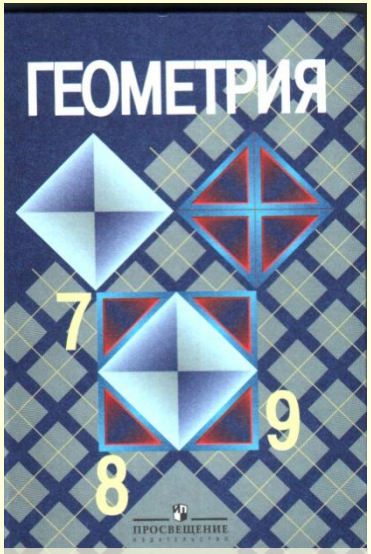


# Урок геометрии

## «Решение задач на применение признаков подобия треугольников»

Подготовила:
Горячева Наталия Владимировна
Учитель математики
МОУ Липовская основная
Общеобразовательная школа
Калязинский район

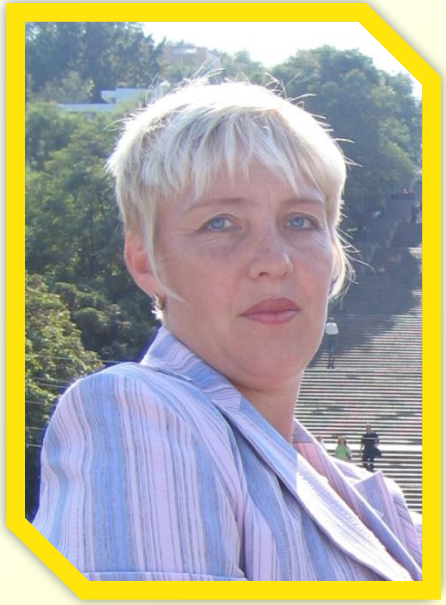

# Тема урока

Решение задач на применение признаков подобия треугольников

# Цель урока:

Обобщение по теме
«Признаки подобия треугольников»

## Задачи урока:

1. Обобщить и систематизировать теоретические знания учащихся;
2. Совершенствовать навыки решения задач на применение признаков подобия треугольников;
3. Подготовка учащихся к контрольной работе;
4. Повысить интерес к предмету.

# Подобные фигуры

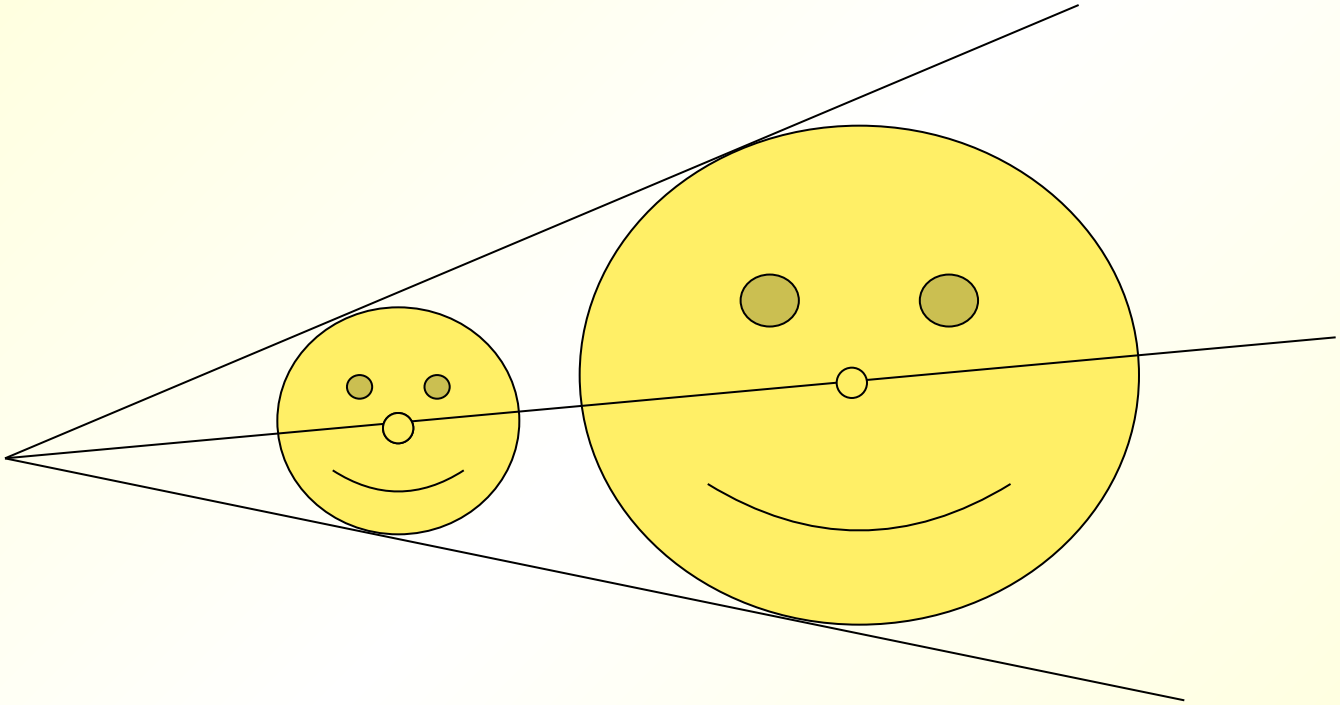

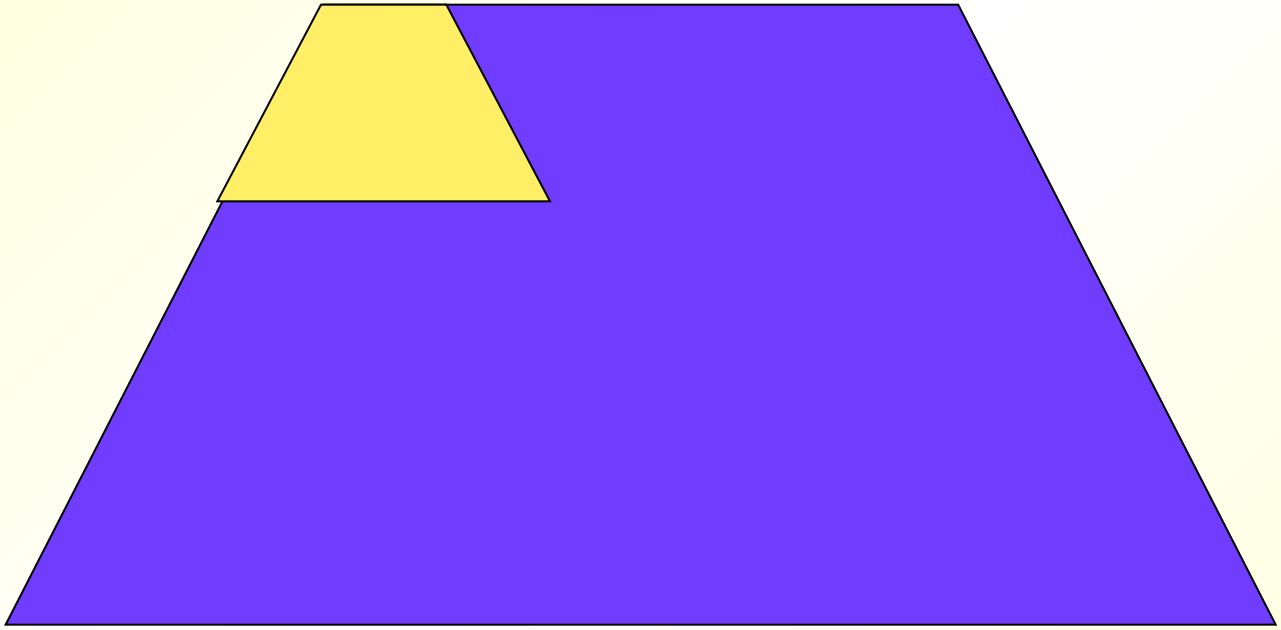

В подобных фигурах углы равны

# В подобных фигурах стороны пропорциональны

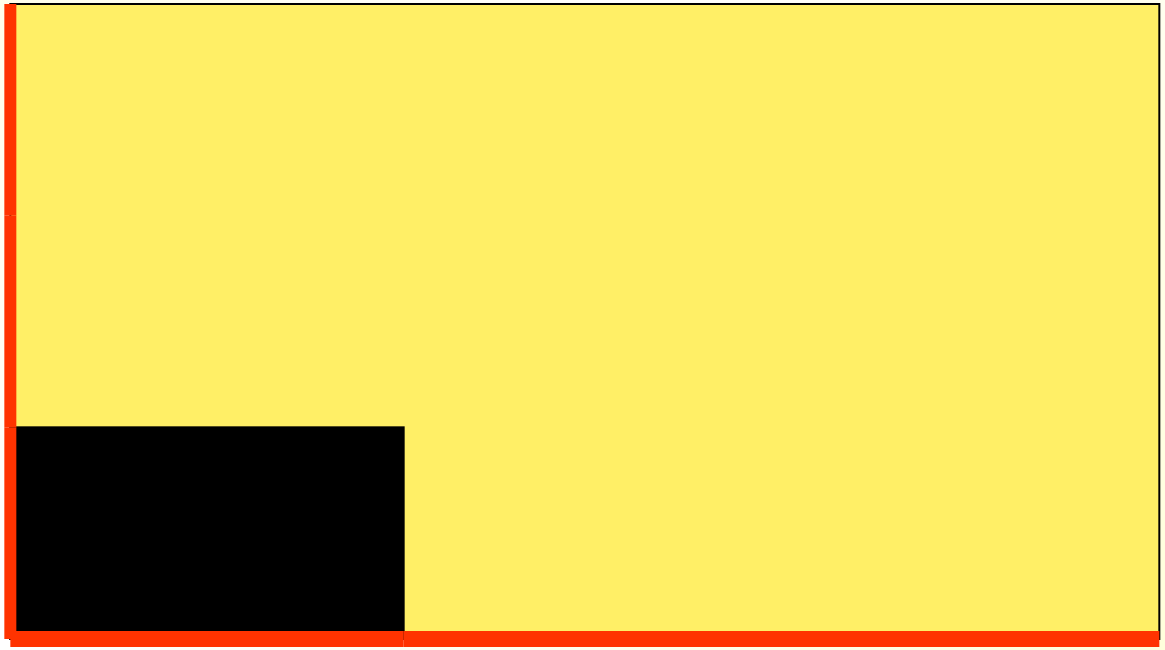

# Треугольники подобны?

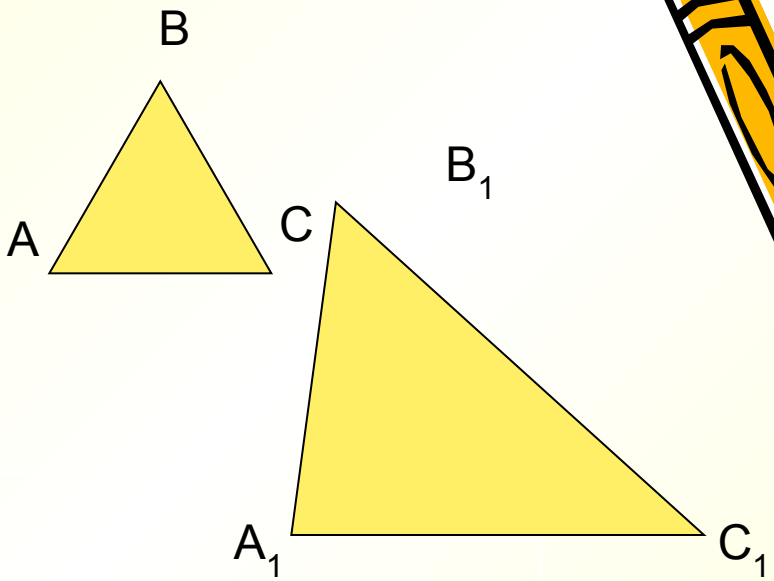

когда

$$\Delta ABC \infty \Delta A_1B_1C_1,$$

$$если \quad \angle A = \angle A_1, \angle B = \angle B_1, \angle C = \angle C_1 \quad и$$

$$\frac{AB}{A_1B_1} = \frac{BC}{B_1C_1} = \frac{AC}{A_1C_1}.$$

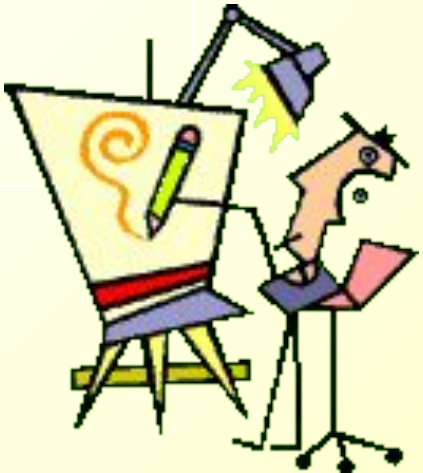

Первый признак подобия треугольников

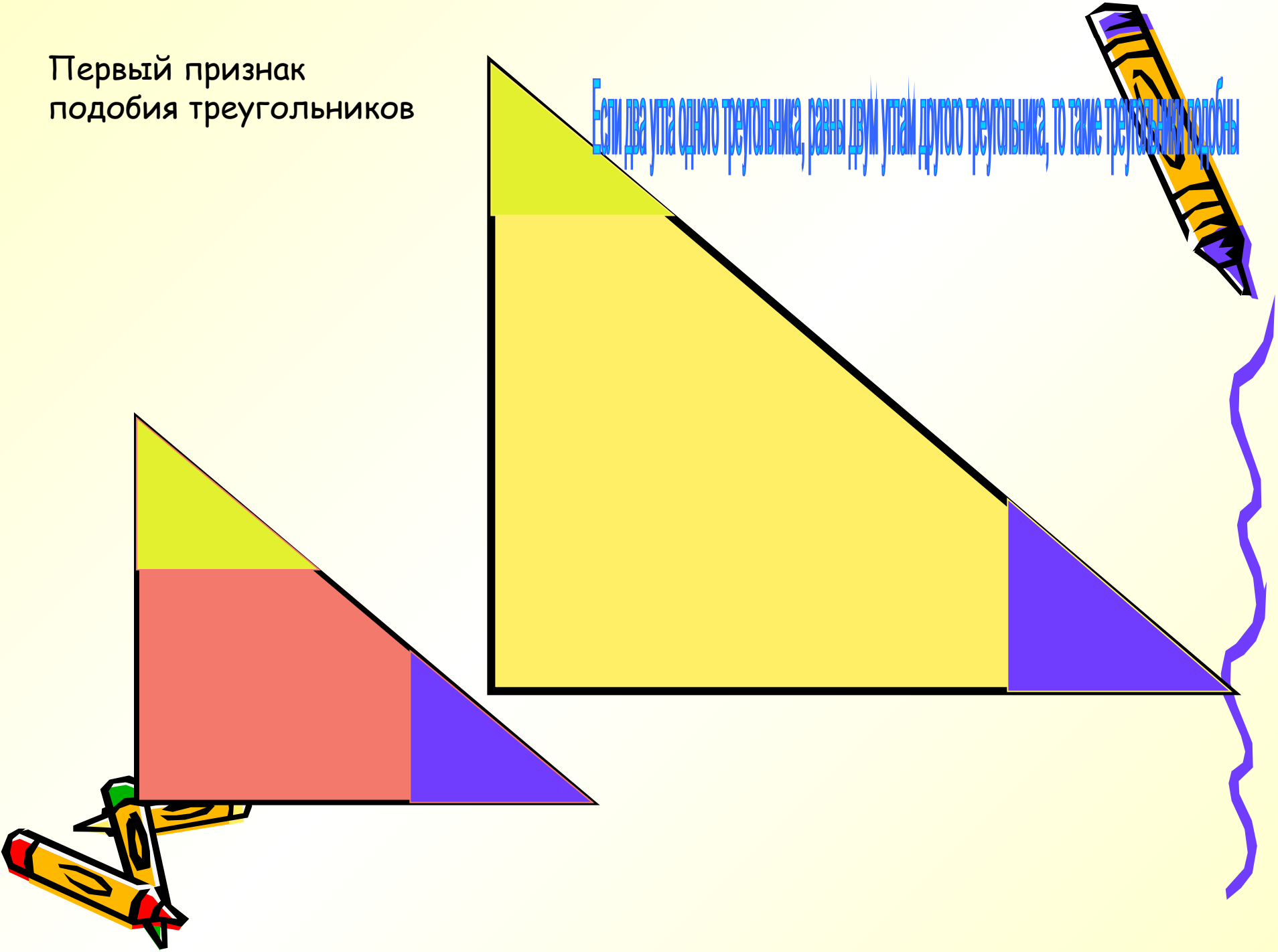

Если два угла одного треугольника, равны двум углам другого треугольника, то такие треугольники подобны

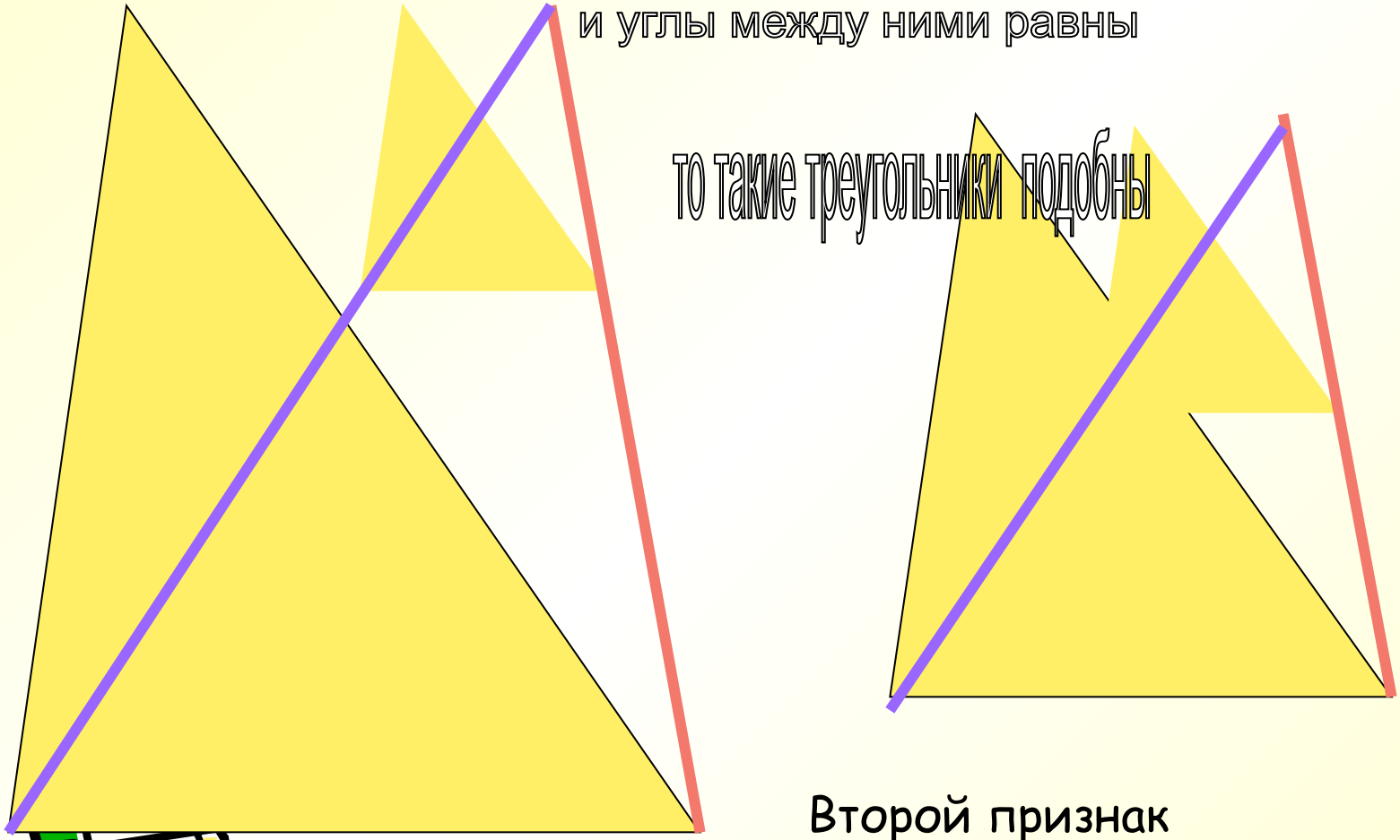

Если две стороны одного треугольника пропорциональны двум сторонам другого

и углы между ними равны

то такие треугольники подобны

Второй признак
подобия треугольников

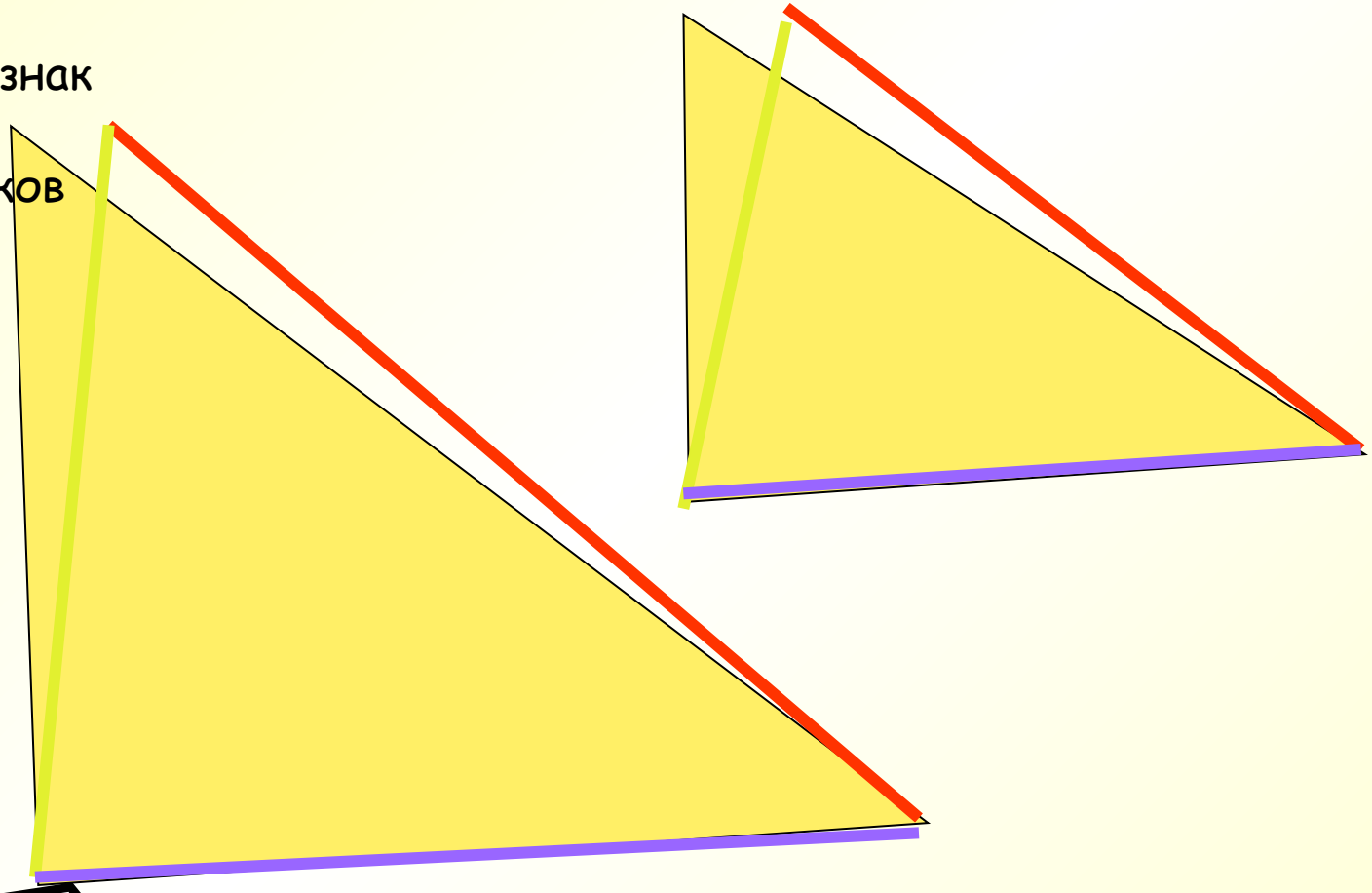

Если три стороны одного треугольника, пропорциональны трём сторонам другого,

Третий признак подобия треугольников

то такие треугольники подобны

# Решить задачу.

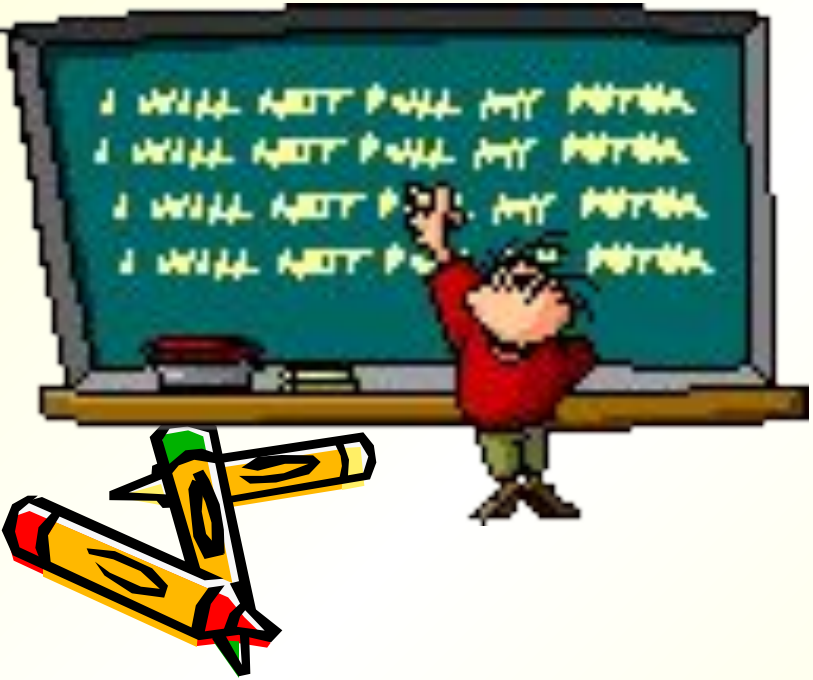

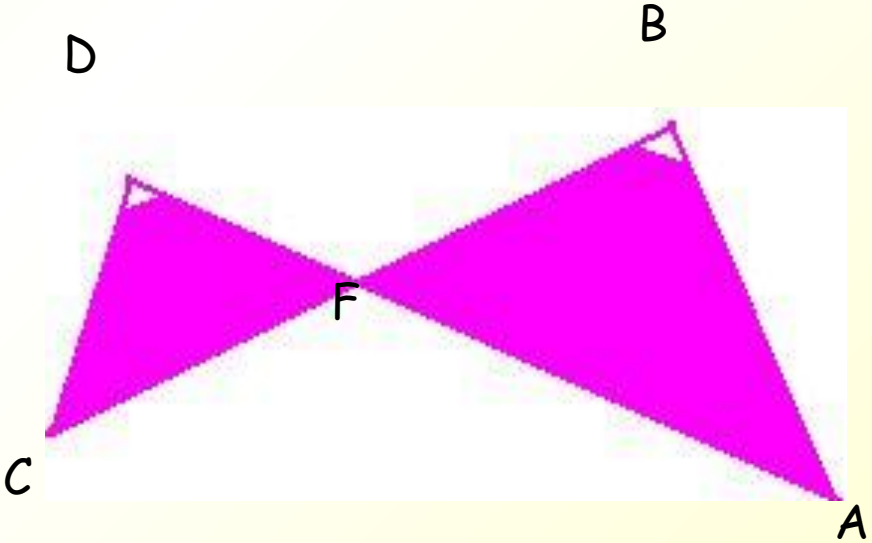

- На рисунке $\angle B = \angle D, \quad \frac{AF}{CF} = \frac{3}{2}, \quad BF = 15 см.$

Найдите DF

# Самостоятельная работа

1.

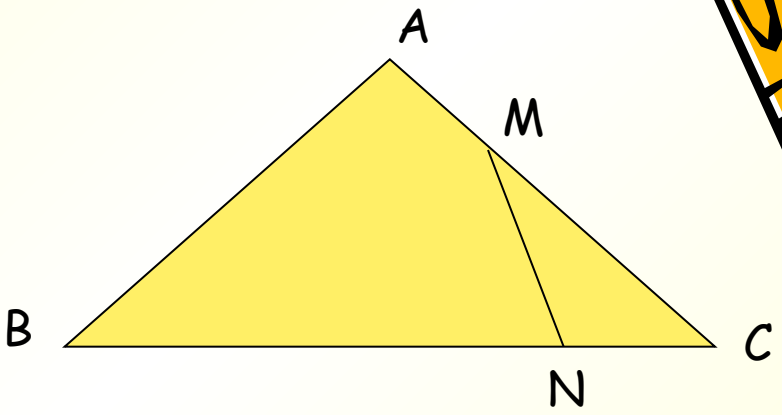

На рисунке
BC=18 см, CM=9см,
CN=6см, AC=12см.
Докажите, что треугольники ABC и MNC подобны.

2.Докажите, что треугольники ABC и MND подобны, еслиAB=3см, BC=5см. CA=7см,MN=4,5см, ND=7,5см, DM=10,5см.

# Домашнее задание:

Стр.160 вопросы 1-7

№ 552(а),604.

По образцу задачи №560 составить свою задачу.

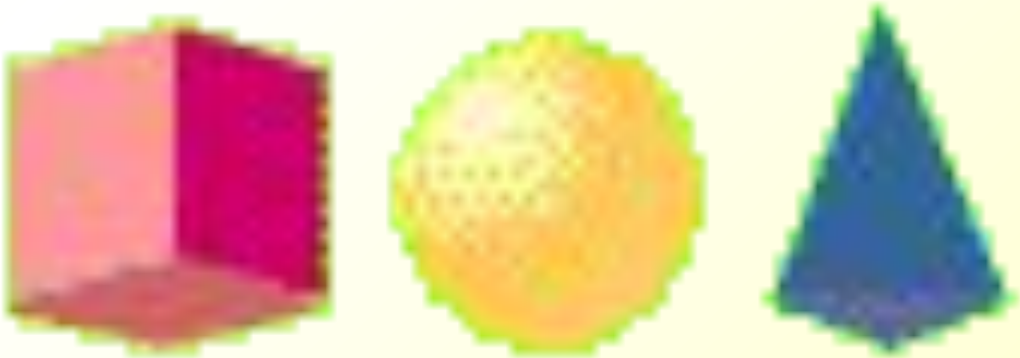

## Дополнительная задача

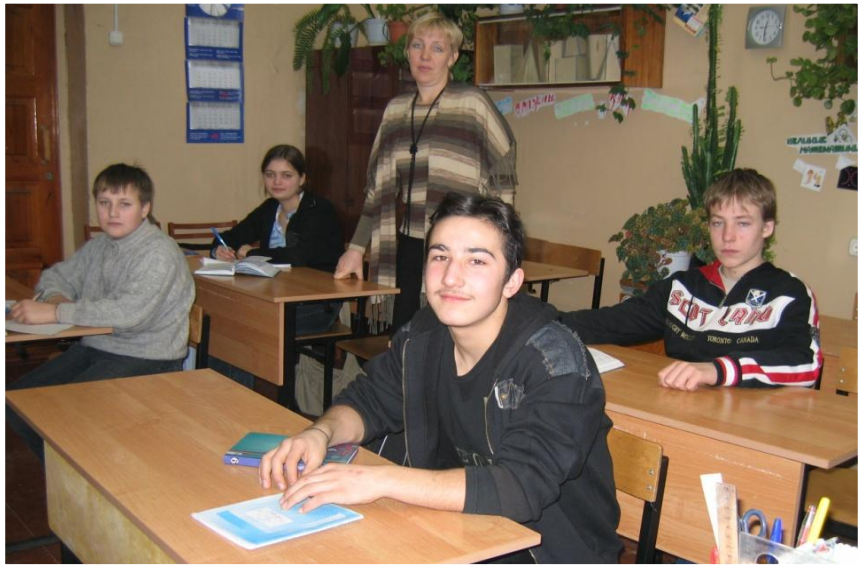

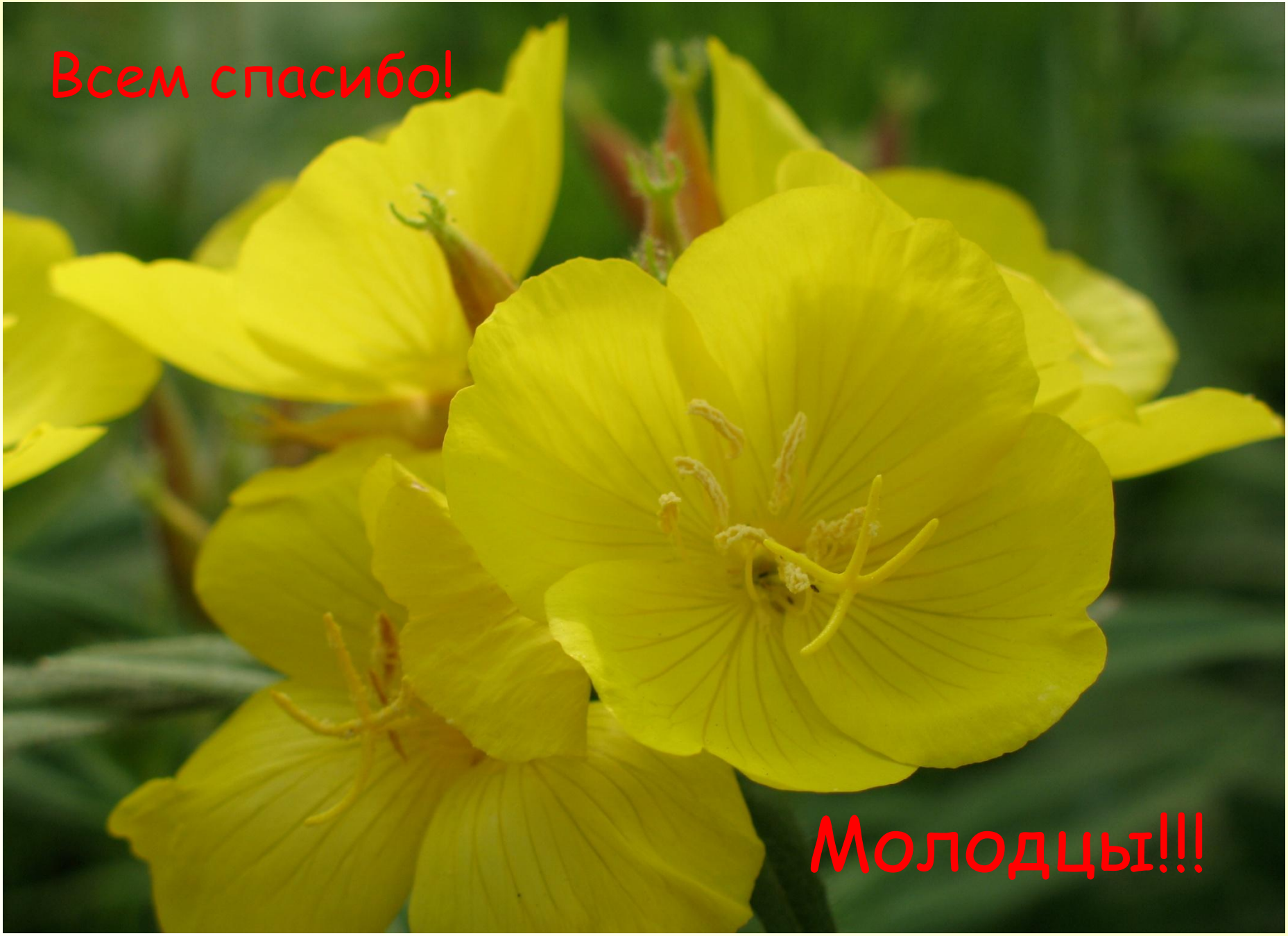

Точки M и N лежат на сторонах AC и BC треугольника ABC. Соответственно: AC = 16 см, BC = 12 см, CM = 12 см, CN = 9 см.

Докажите, что MN//BA

Всем спасибо!
Молодцы!!!