Теорема Фалеса
и
следствия из неё

Т. Фалеса

Если на одной из двух прямых отложить последовательно несколько равных отрезков и через их концы провести параллельные прямые, пересекающие вторую прямую, то они отсекут на второй прямой равные между собой отрезки

?????

Как разделить отрезок, равный 5*см,*

на 3 равные части?

СЛЕДСТВИЕ 1

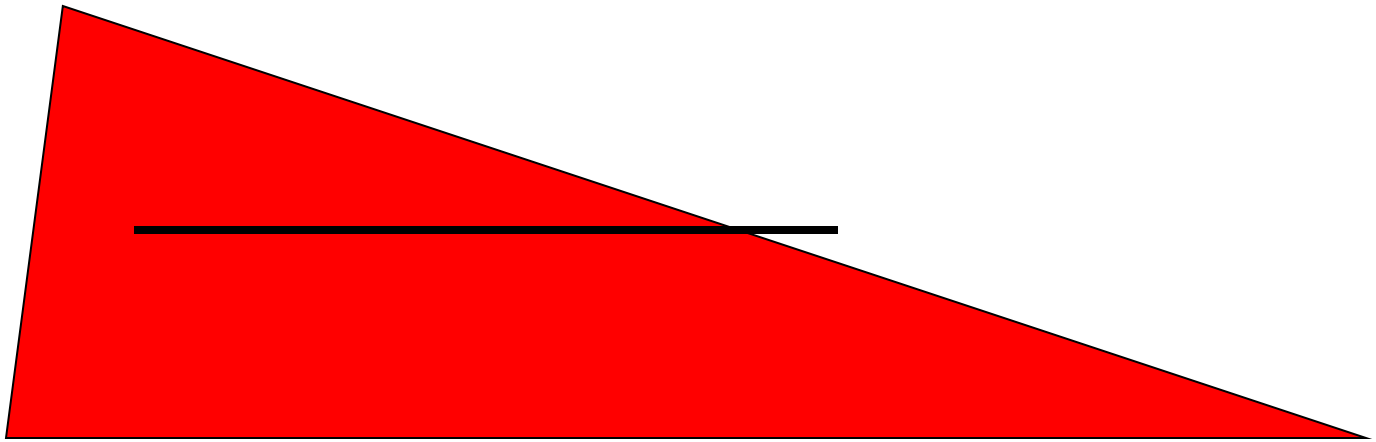

Средняя линия треугольника параллельна одной из его сторон и равна половине этой стороны.

СЛЕДСТВИЕ 2

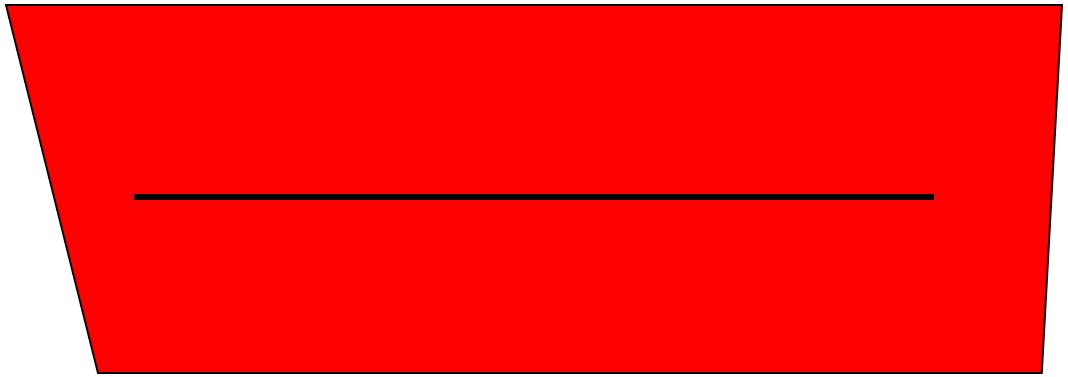

Средняя линия трапеции параллельна основаниям трапеции и равна их полу сумме.

Средняя линия трапеции равна 7, разность оснований равна 2.

Найдите основания трапеции.

Основания трапеции равны 7 и 11. Каждая из боковых сторон разделена тремя точками на четыре равные части. Соответствующие точки деления соединены. Чему равны получившиеся отрезки?

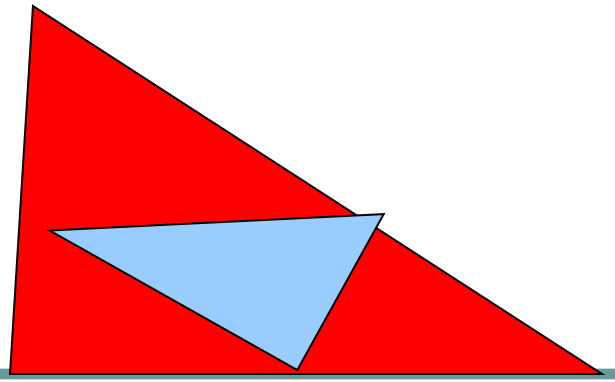

Дан треугольник, стороны которого равны 8 *см*, 5 *см* и 7*см*. Найдите периметр треугольника, вершинами которого являются середины сторон данного треугольника.

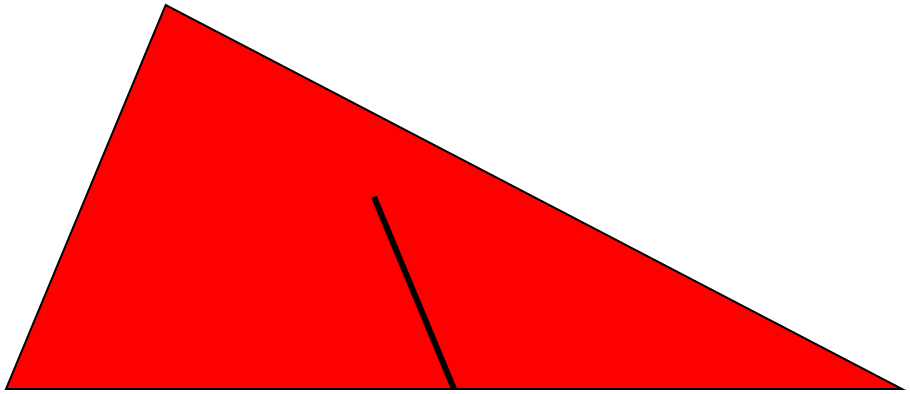

Точки *M* и *N* – середины сторон *AB* и *AC* треугольника *ABC*. Найдите периметр треугольника *ABC*, если периметр треугольника *AMN* равен 21 *см*.

Боковые стороны трапеции равны 13 *см* и 15 *см*, а периметр равен 48 *см*. Найдите среднюю линию трапеции.