Третий признак равенства треугольников

Первый признак равенства треугольников

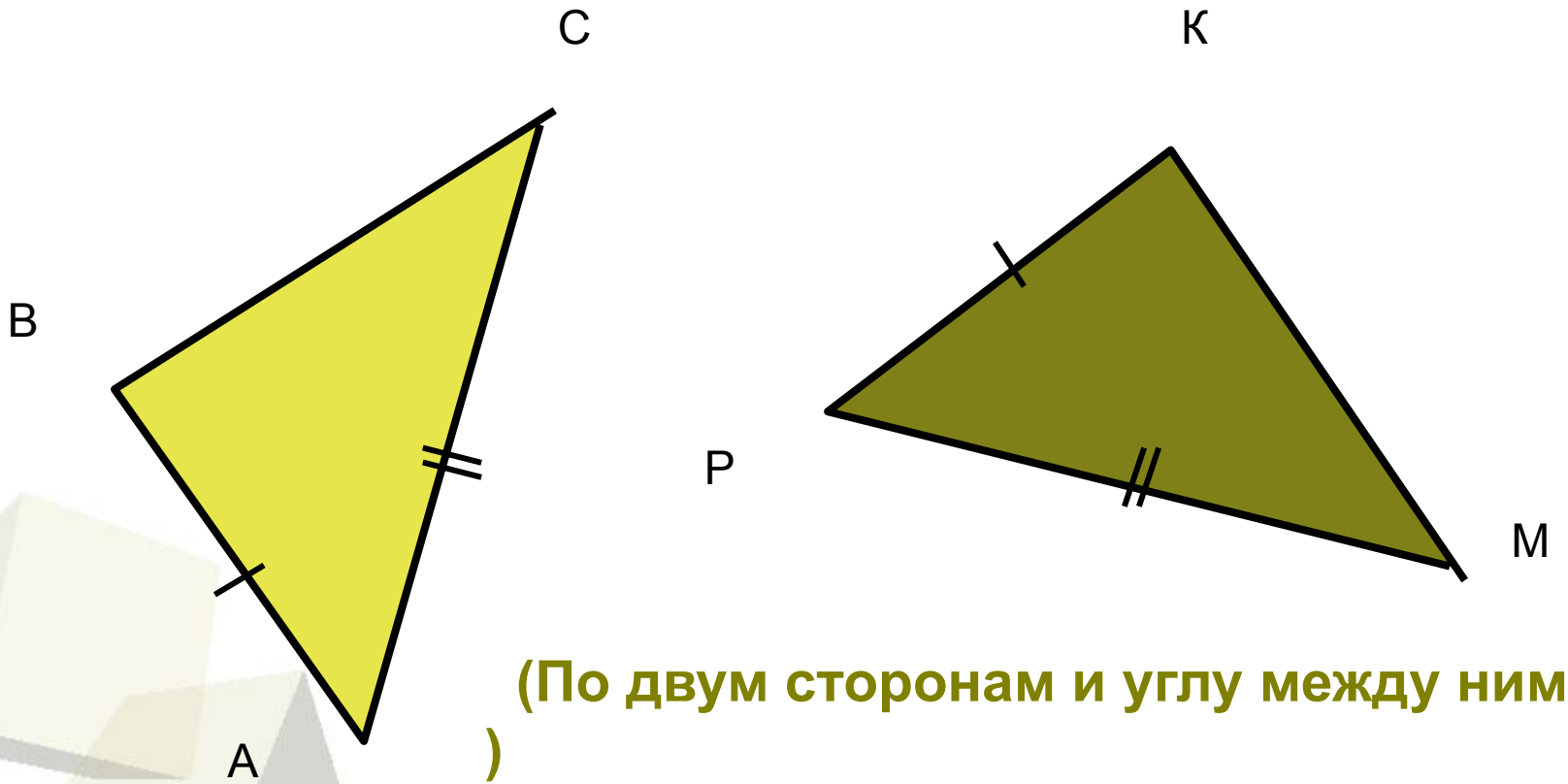

(По двум сторонам и углу между ними)

Второй признак равенства треугольников

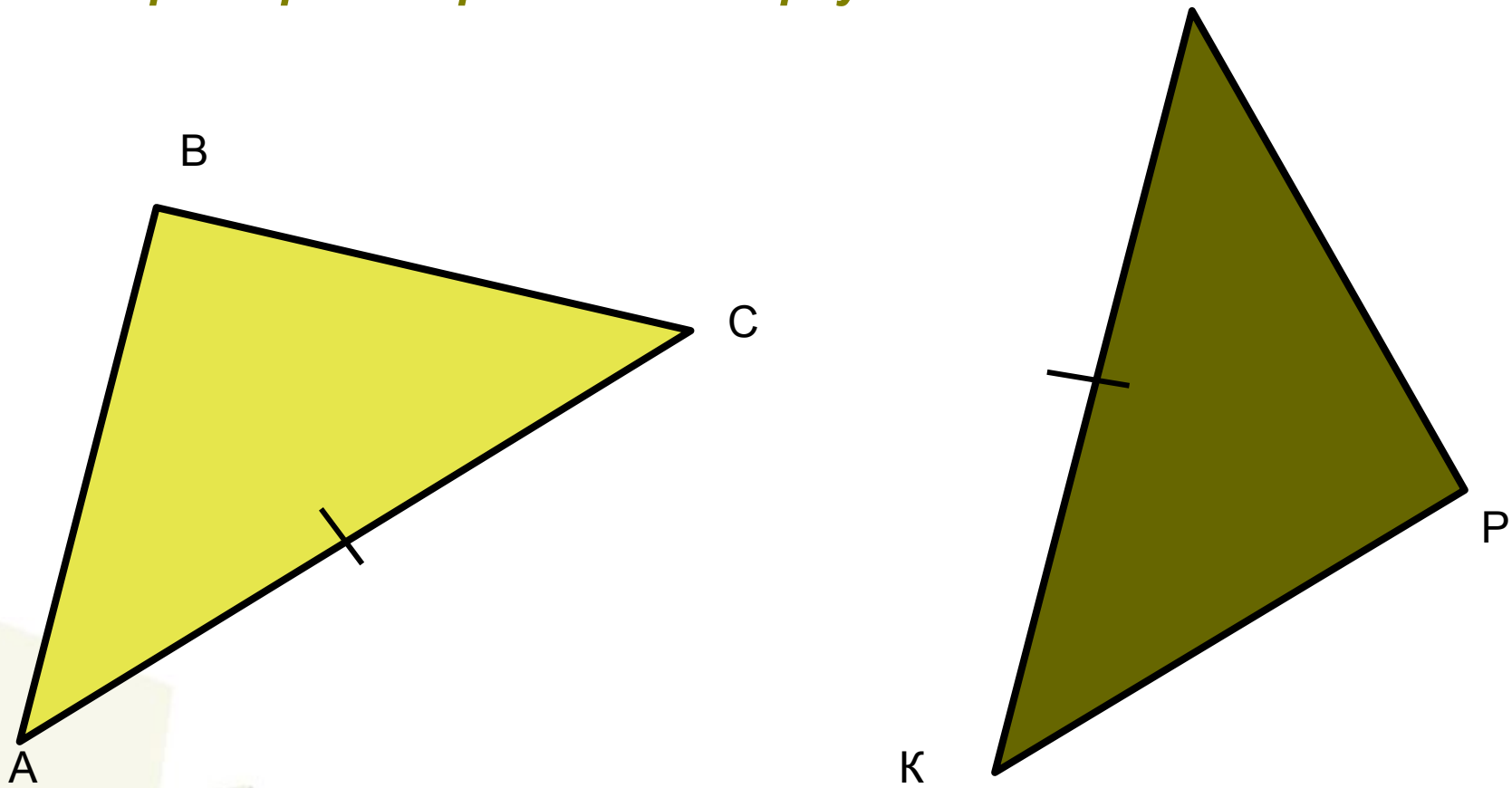

(по стороне и двум прилежащим к ней углам)

№122

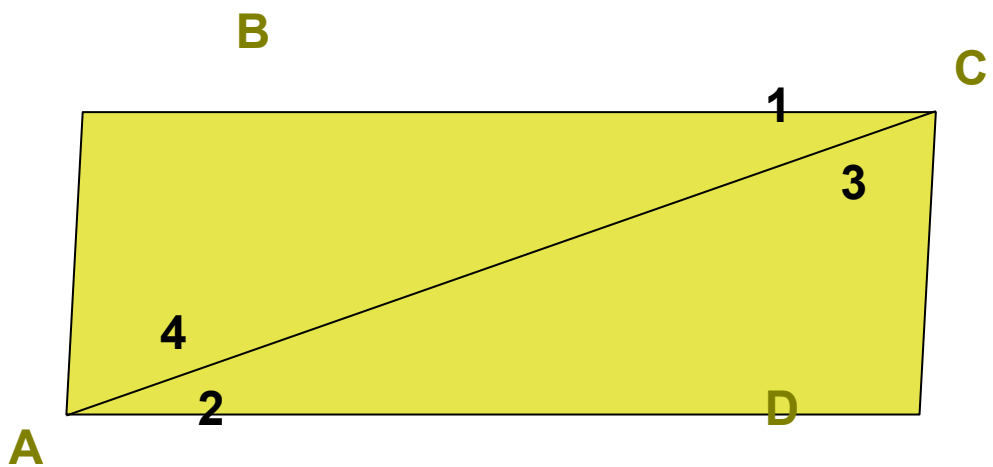

Дано:
ABCD-четырехугольник;
<1=<2; <3=<4.
AD=19см;
CD =11см.

а)Доказать:
△ABC= △CDA

б)Найти:
AB и BC.

Решение:

Рассмотрим треугольники ABC и CDA:
<1=<2(по условию);
<3=<4(по условию);
AC – общая.

⇒ треугольники ABC и CDAравны (по стороне и двум прилежащим углам), значит

AB=CD =11см, BC=AD=19 см(напротив равных углов лежат равные стороны).

№124

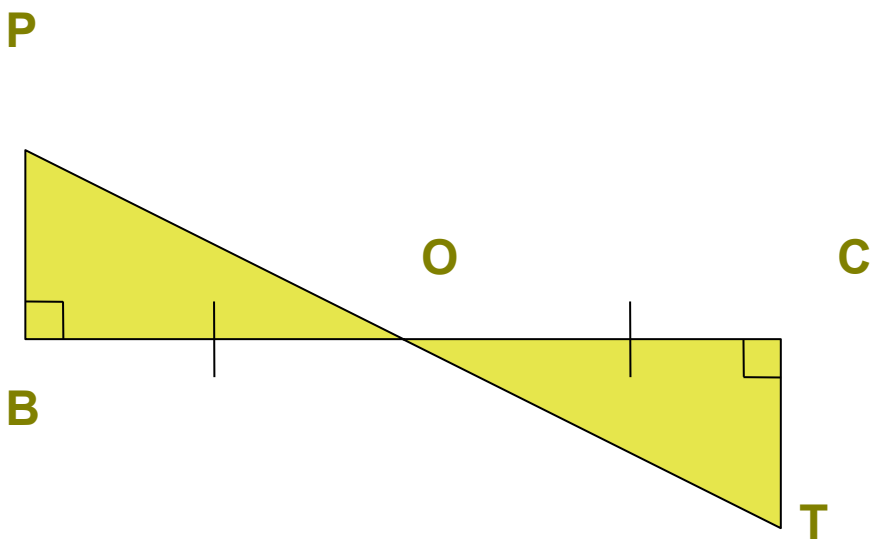

Дано:
BC и PT пересекаются в точке O;
BO=OC; <B=<C=90 градусов.
Доказать:
OP=OT; <P=<T

Доказательство:

Рассмотрим треугольники BPO и CTO:

BO=OC(по условию);

<B=<C(по условию);

<BOP=<COT(как вертикальные)

⇒ треугольники BOP и CTO равны (по стороне и двум прилежащим углам), значит OP=OT напротив равных углов равные стороны) и <P=<T (напротив равных сторон равные углы)

№125

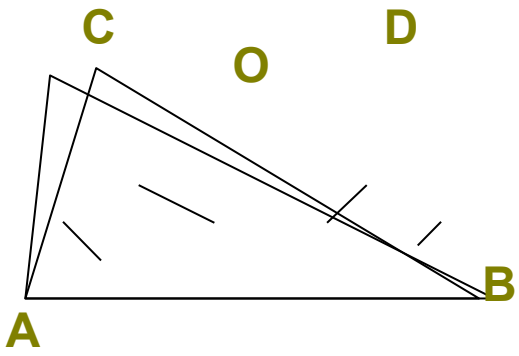

Дано:
<DBC=<DAC, BO=AO.
Доказать:
<C=<D; AC=BD.

Доказательство:

Рассмотрим треугольники ACO и OBD:
<DBC=<DAC (по условию),
BO=AO(по условию),
<COA=<DOB(как вертикальные)

треугольники ACO иOBD равны(по стороне и двум прилежащим углам), значит

<C=<D(напротив равных сторон равные углы);
AC=BD(напротив равных углов равные стороны).

Математический диктант:

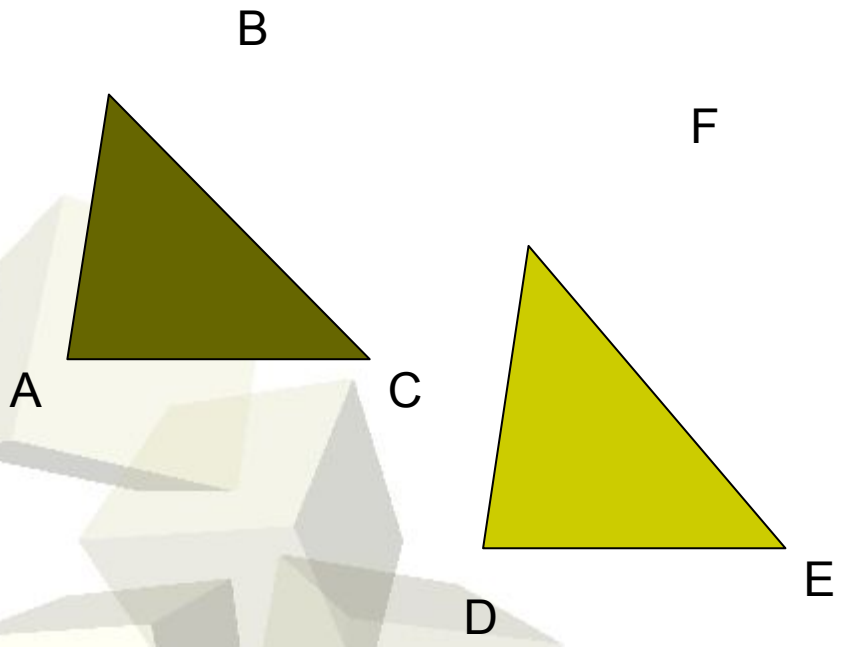

1вариант:

В треугольниках ABC и DEF
AB=DE, <A=<D, <B= <F
Равны ли эти треугольники по второму признаку?

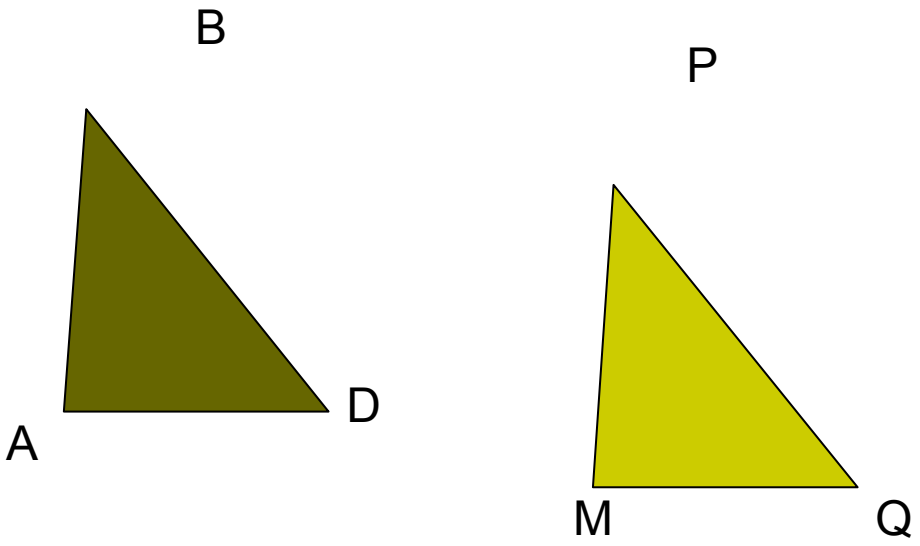

2 вариант:

В треугольниках ABD и MPQ
AB=MP, <A=<M, <B= <P
Равны ли эти треугольники по второму признаку?

2 задание

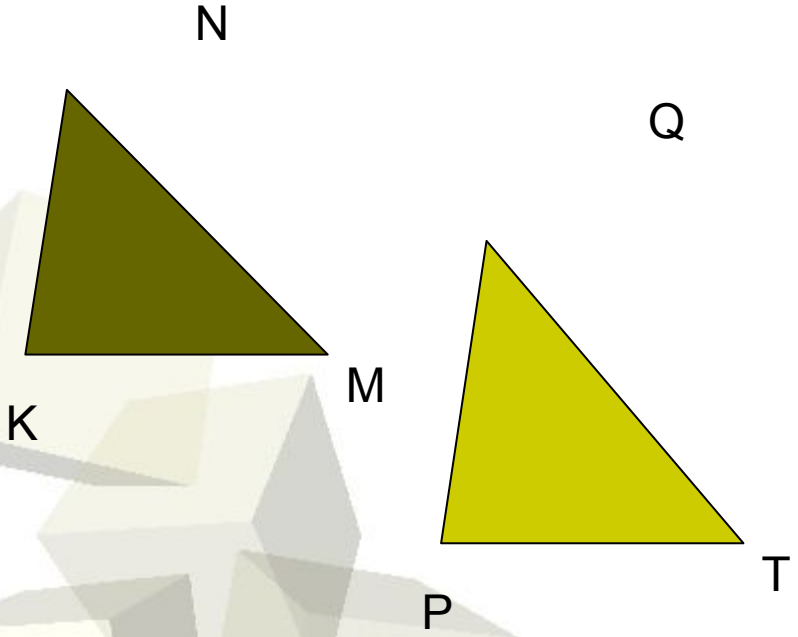

1вариант:

В треугольниках KNM и PQT KN=PQ, <N=<Q.
Какое ещё условие должно быть выполнено, чтобы треугольники были равны по второму признаку?

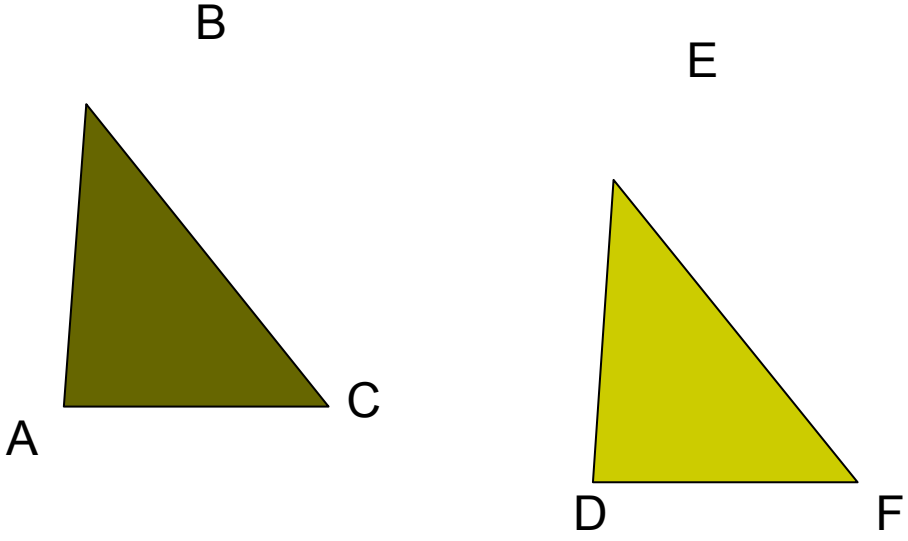

2 вариант:

В треугольниках ABC и DEF <A=<D, <C= <F.
Какое ещё условие должно быть выполнено, чтобы треугольники были равны по второму признаку?

3 задание

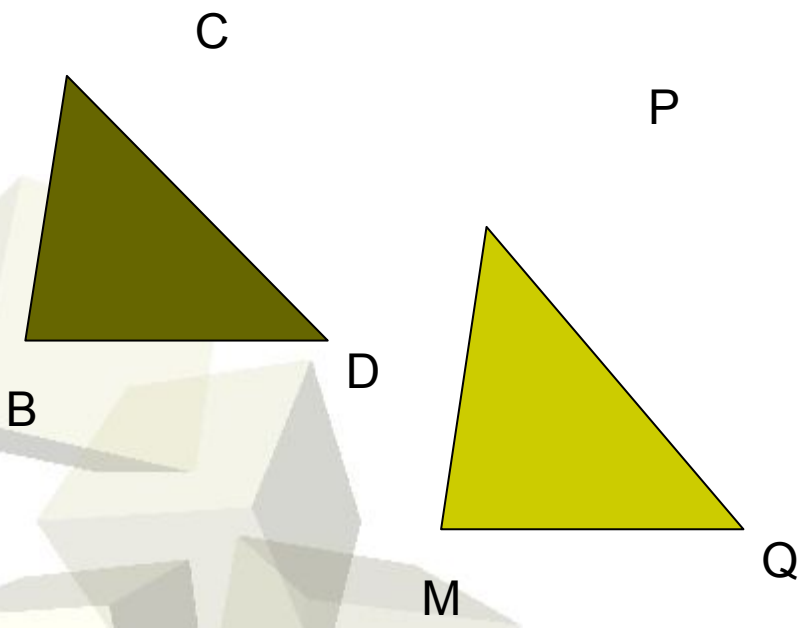

1вариант:

В треугольниках BCD и MPQ <B=<M, <D=<Q. Треугольники эти не равны.
Что отсюда следует в соответствии со втором признаком равенства треугольников?

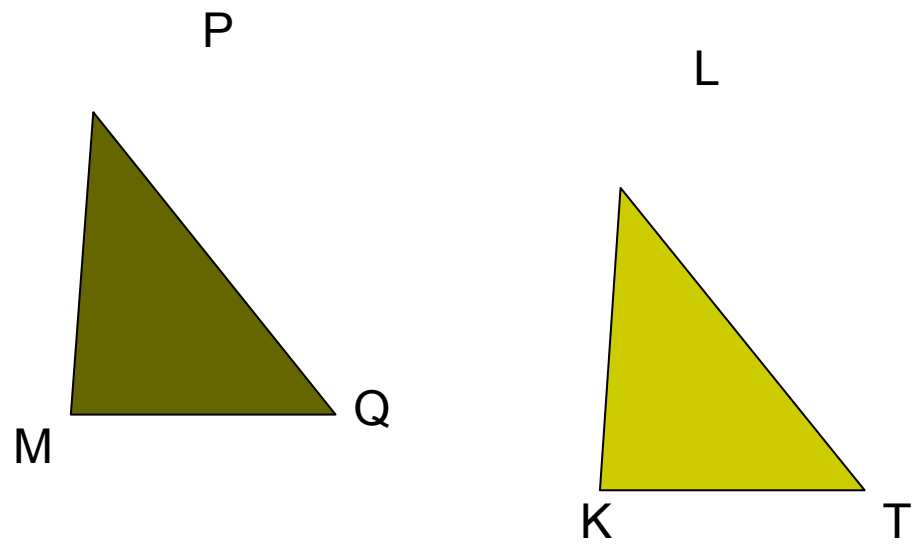

2 вариант:

В треугольниках MPQ и KLT <M=<K, <Q=<T. Треугольники эти не равны.
Что отсюда следует в соответствии со втором признаком равенства треугольников?

4 задание

1вариант:

Закончите предложение: «Второй признак равенства треугольников-это признак равенства по.....

2 вариант:

Сколько условий должно выполняться, чтобы два треугольника были равны по второму признаку?

5 задание

1вариант:

У треугольников ABC и $A_1B_1C_1$ равны стороны BC и B_1C_1 и углы C и C_1. Равенство каких ещё сторон или углов надо установить, чтобы треугольники были равны по второму признаку равенства треугольников?

2 вариант:

У треугольников ABC и $A_1B_1C_1$ равны стороны AC и A_1C_1 и углы A и A_1. Равенство каких ещё сторон или углов надо установить, чтобы треугольники были равны по второму признаку равенства треугольников?

6 задание

1вариант:

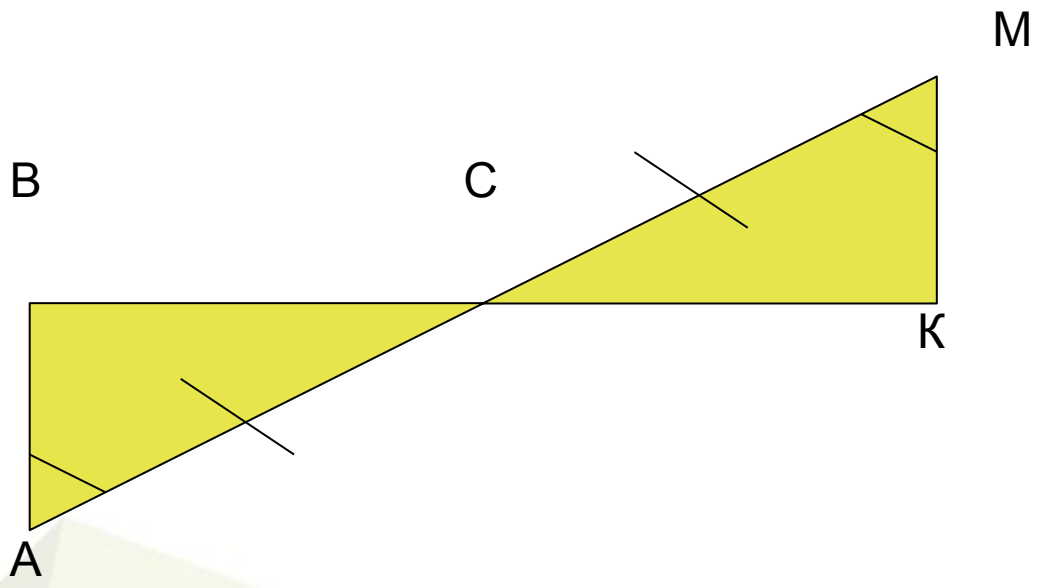

Докажите равенство треугольников АВС и СМК

2 вариант:

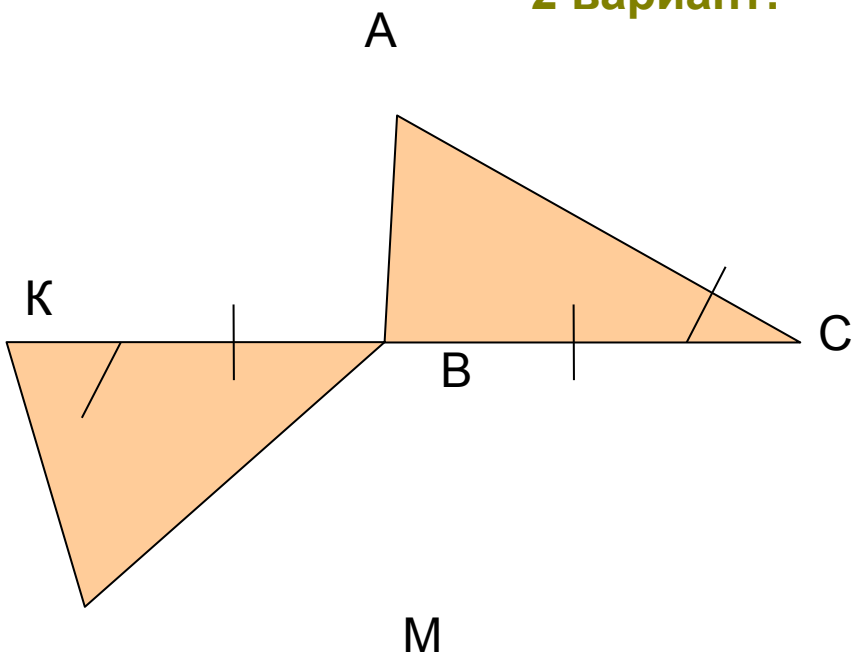

Докажите равенство треугольников АВС и ВМК

7 задание

Посмотрите на рисунок. Можно ли воспользоваться для установления равенства треугольников одним из известных вам признаков?

1вариант:

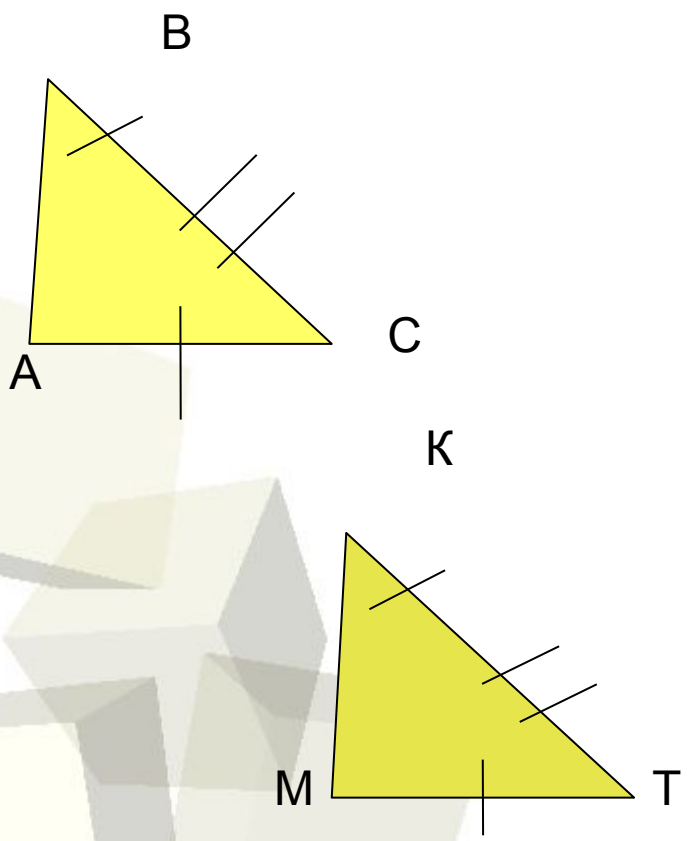

2 вариант:

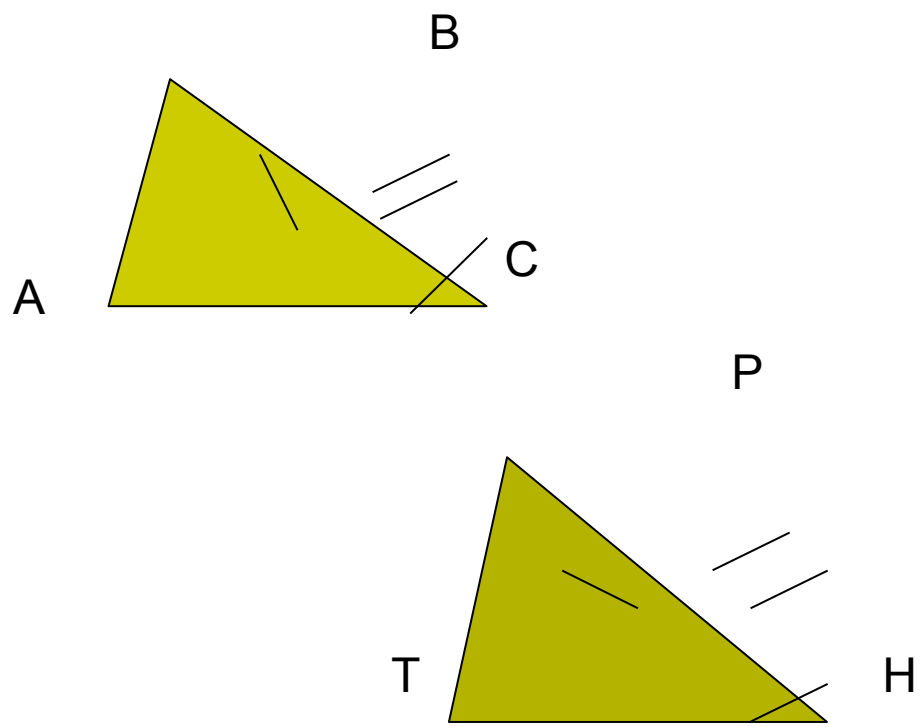

Признаки равенства треугольников

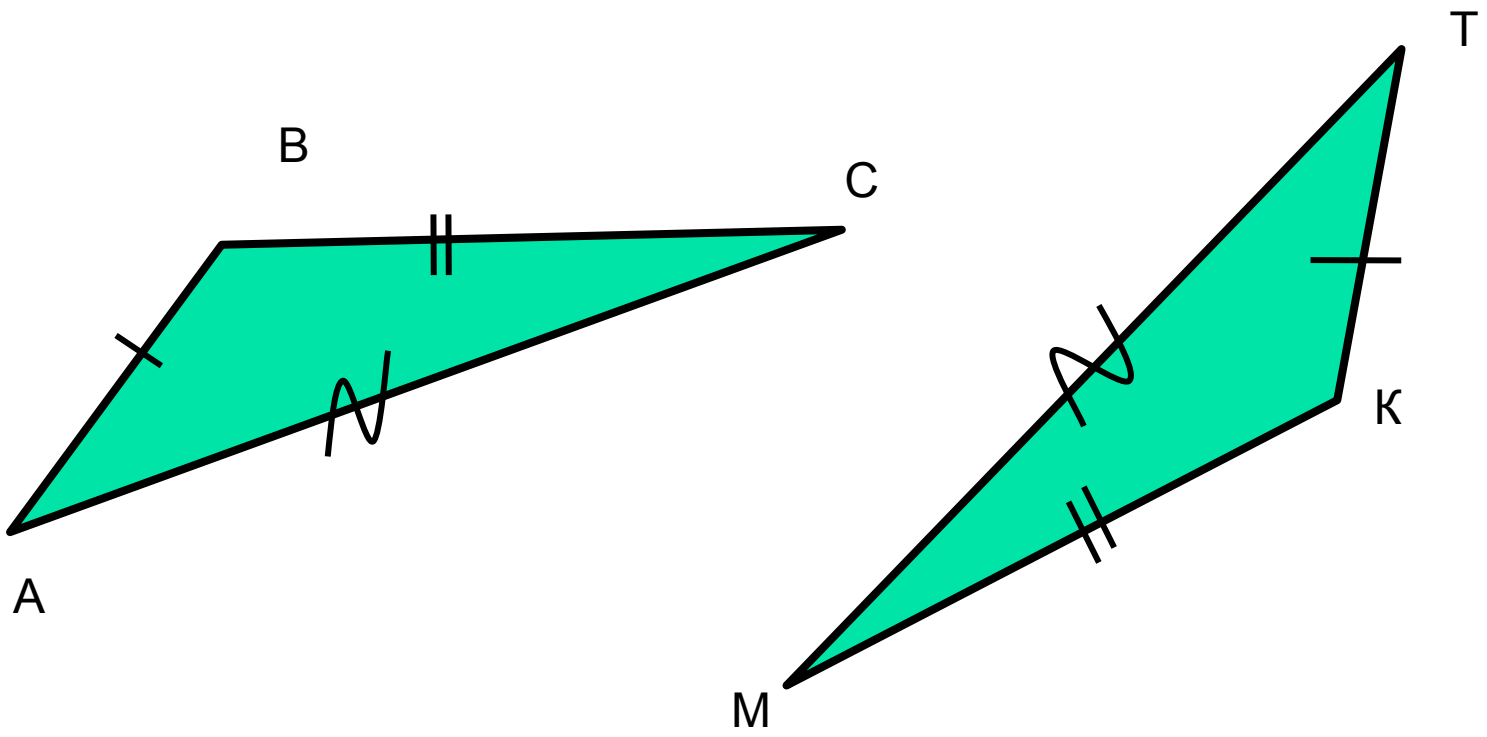

(По трём сторонам)

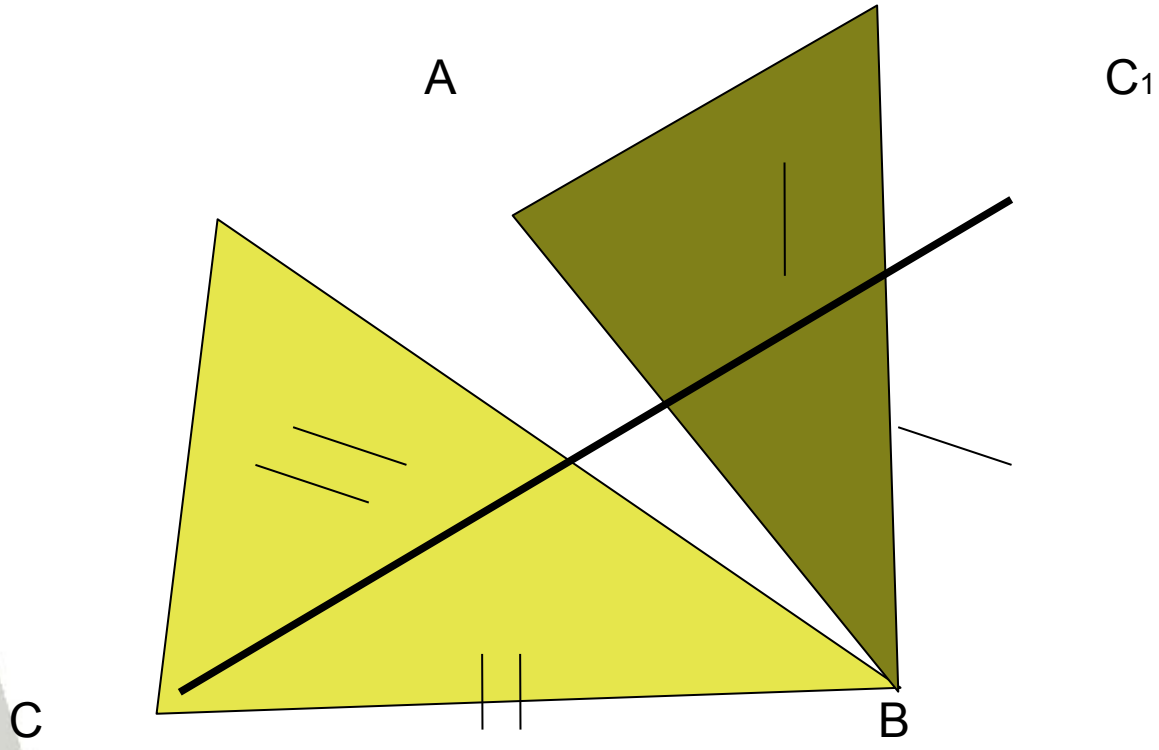

Треугольники ABC и ABC_1 равнобедренные с общим основанием AB. Докажите равенство треугольников ACC_1 и BCC_1.