Углы

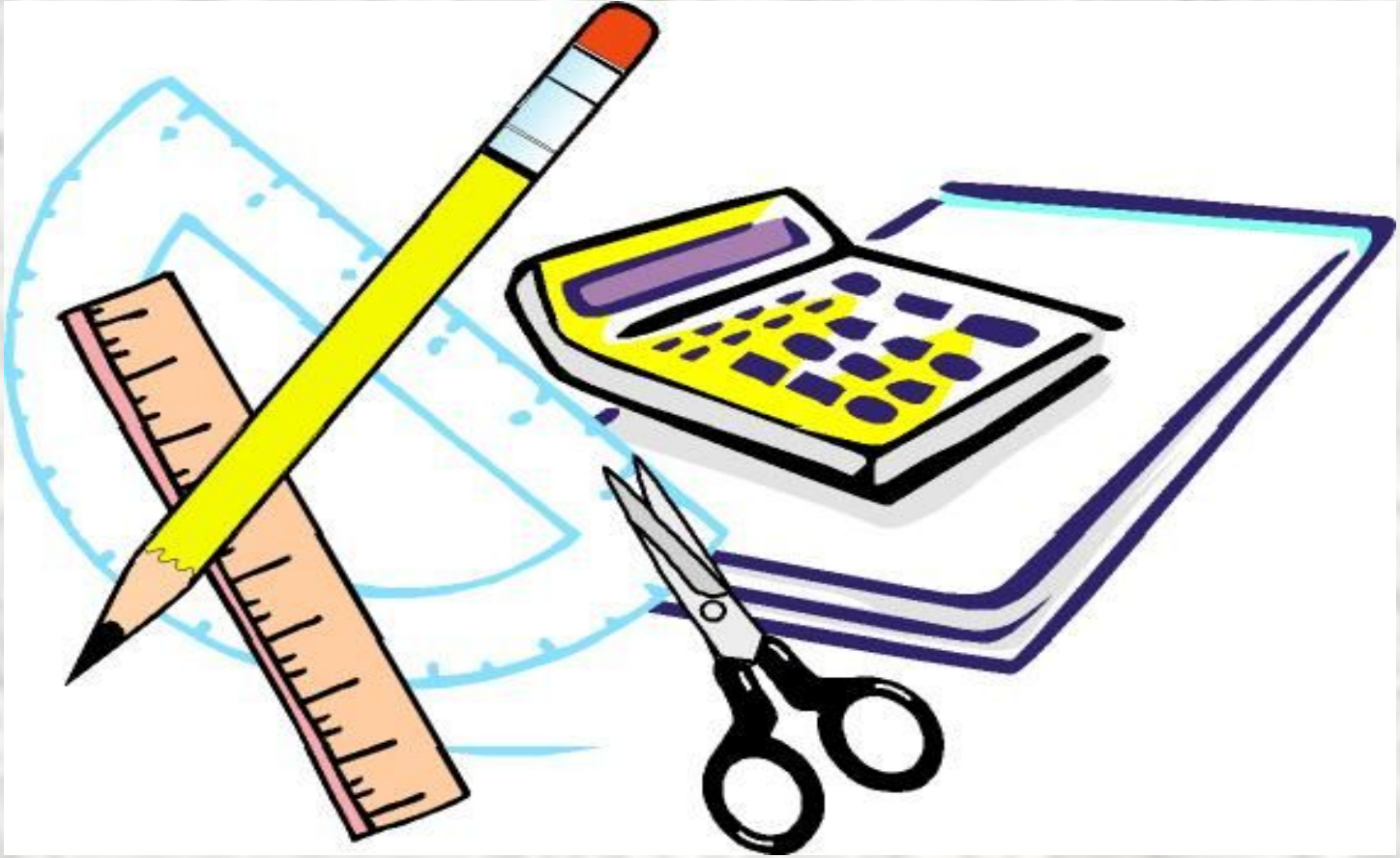

Вспомните названия объектов

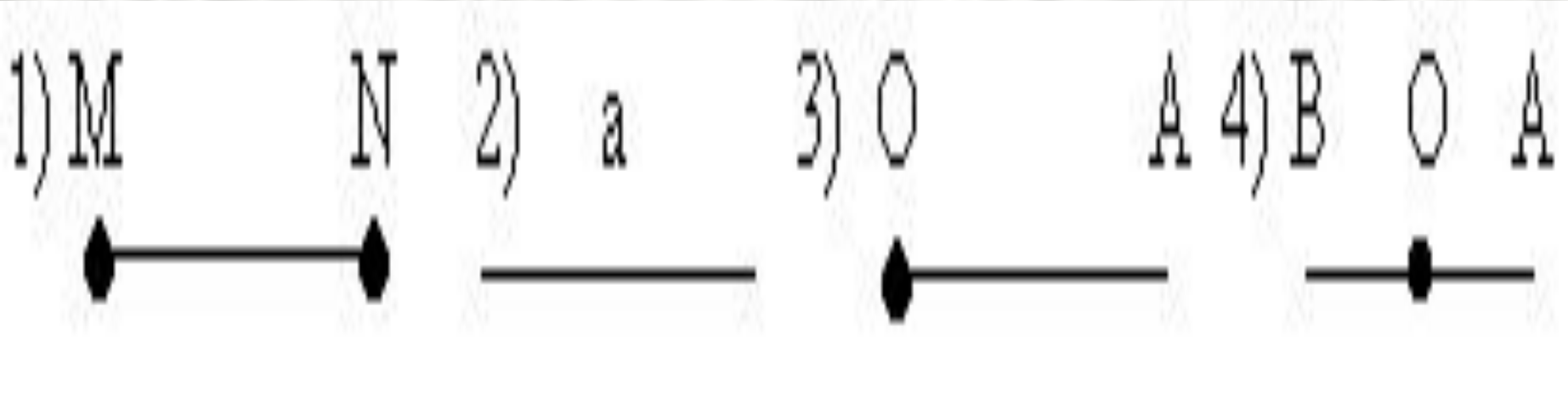

"на рис. 1 изображён отрезок MN";

"на рис. 2 изображена прямая а";

"на рис. 3 изображён луч ОА";

"на рис. 4 изображены дополнительные лучи ОА и ОВ".

Что мы хотим узнать к концу урока

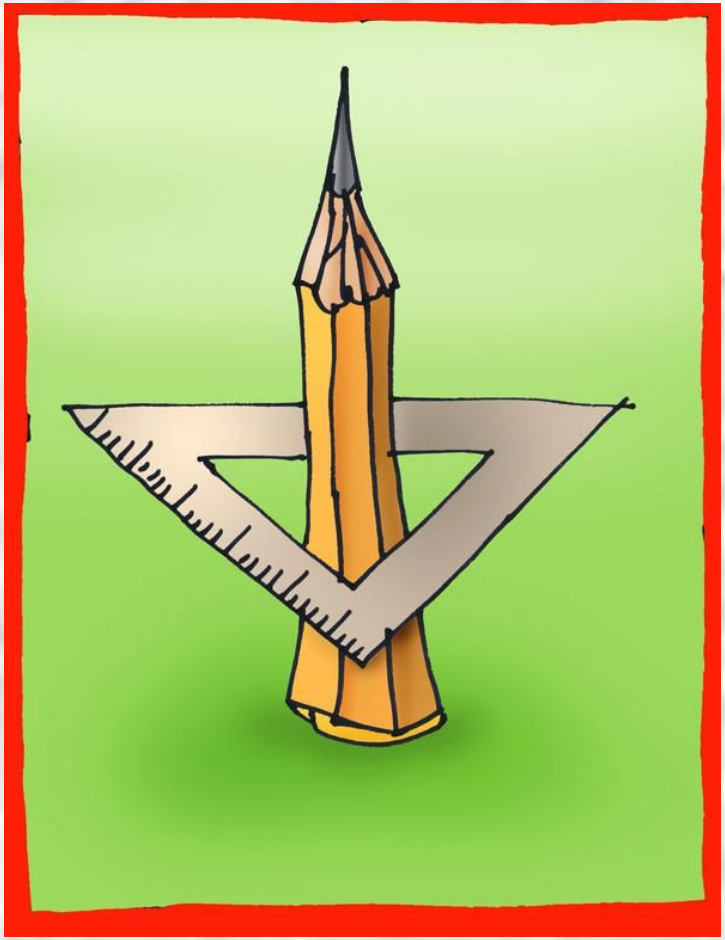

- Что такое угол?
- Как обозначают угол?
- Из каких элементов состоят углы?
- Какие бывают виды углов?
- Сравнивать углы
- Строить углы

Виды углов

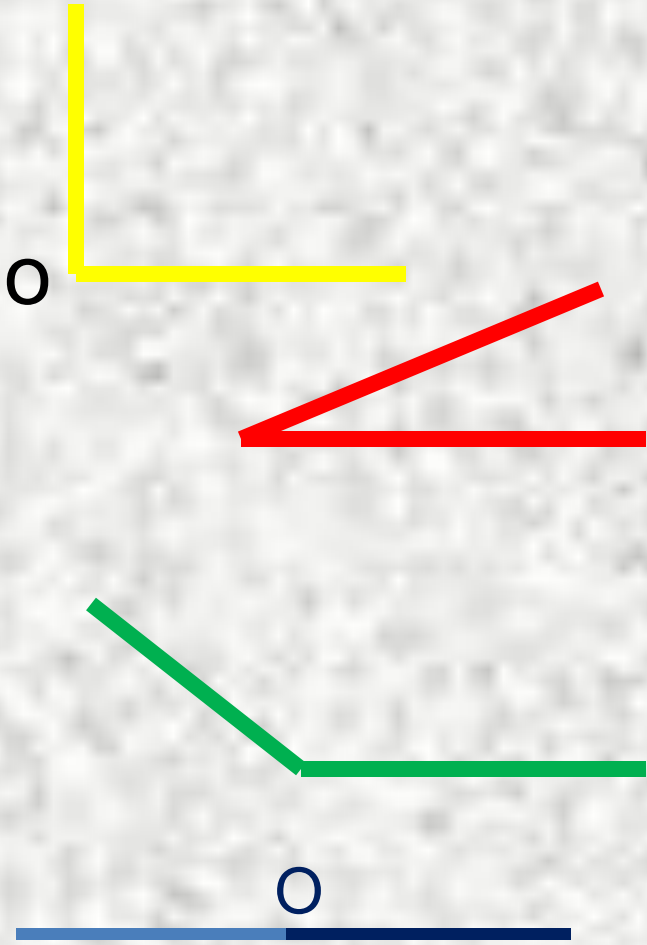

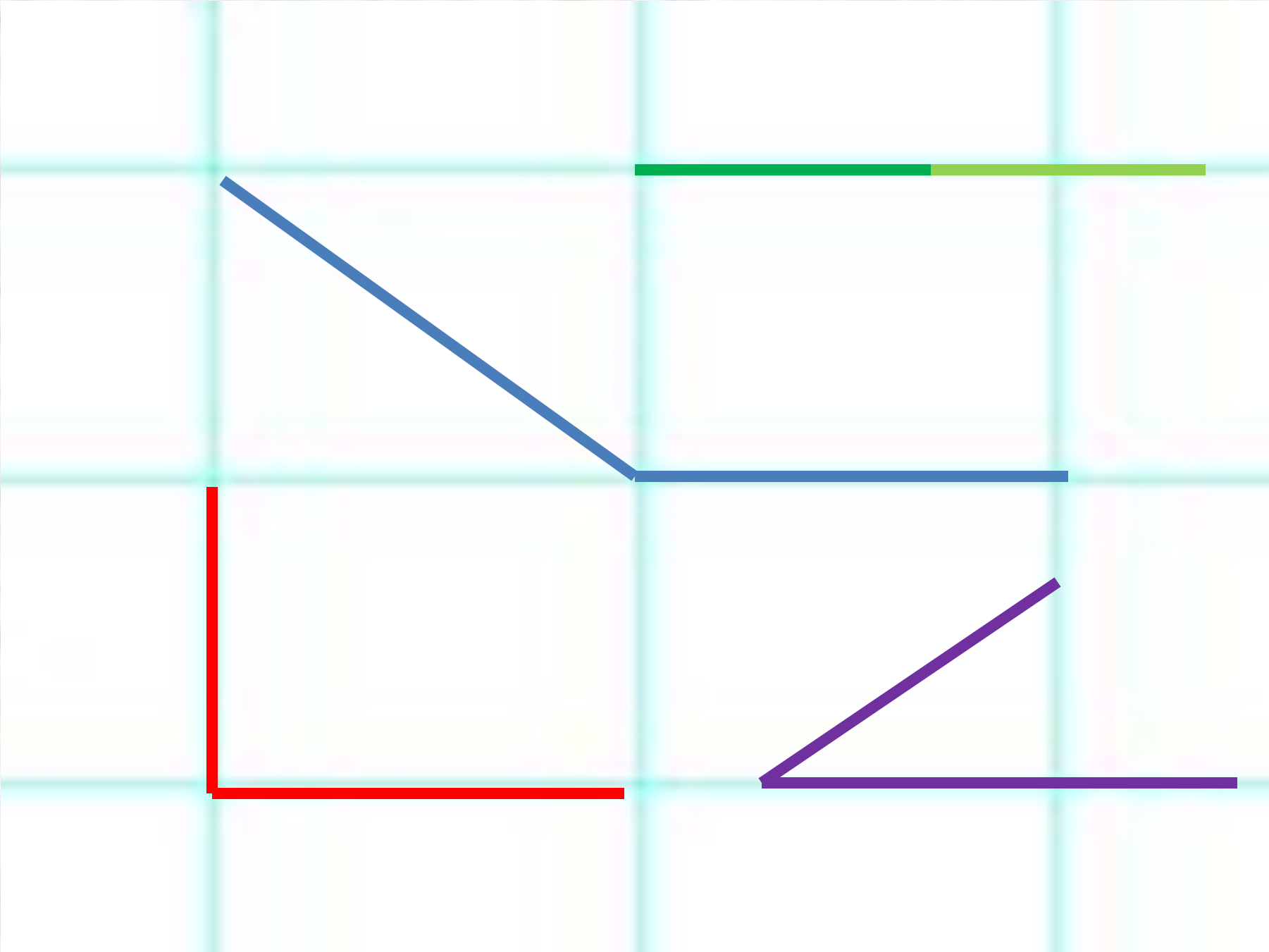

- **Прямой (величина, которого равна 90^0).**
- **Острый (величина таких углов больше 0^0, но меньше 90^0).**
- **Тупой (величина таких углов больше 90^0, но меньше 180^0).**
- **Развёрнутый (величина, которого равна 180^0).**

Найди углы

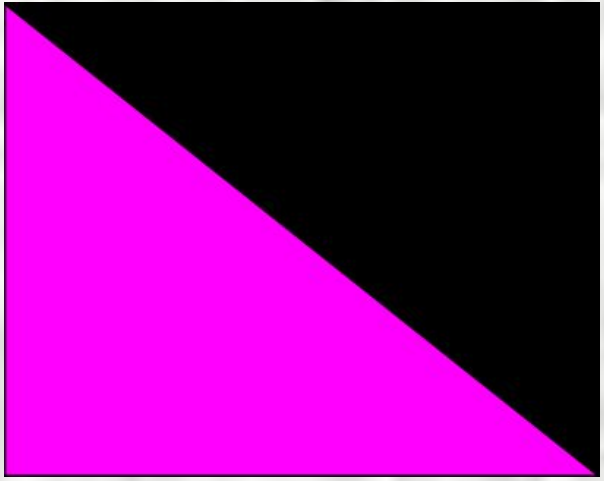

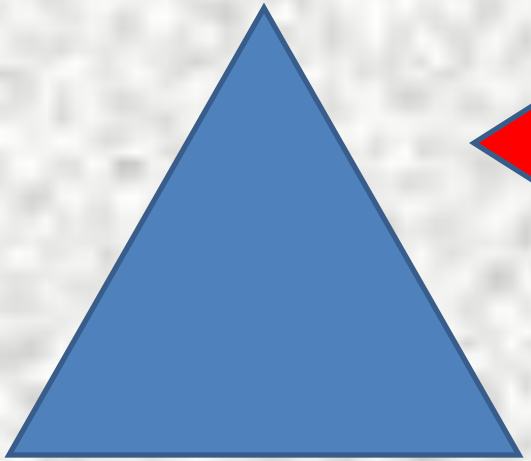

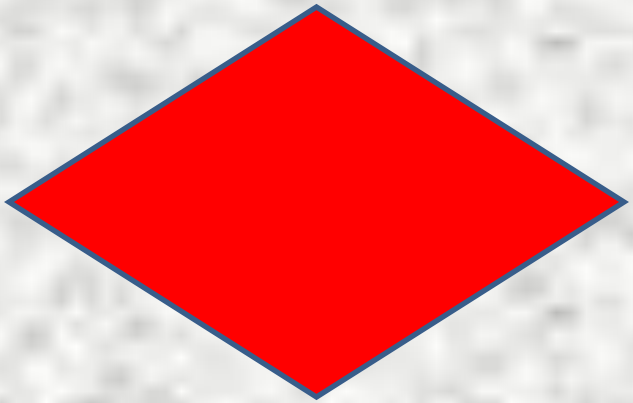

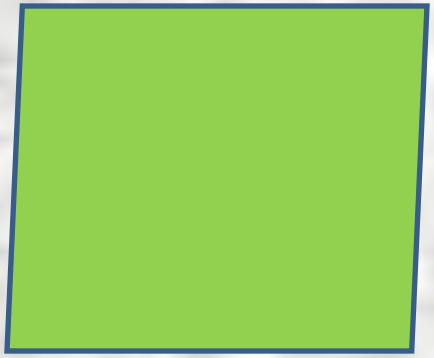

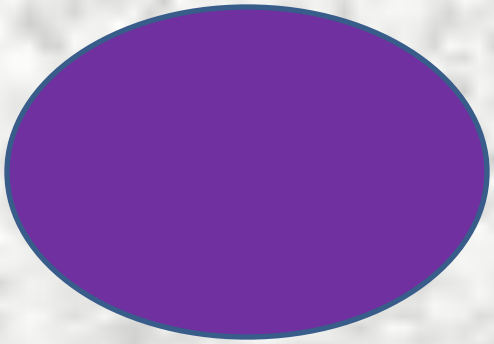

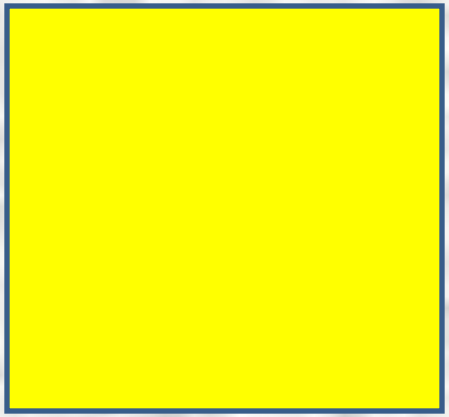

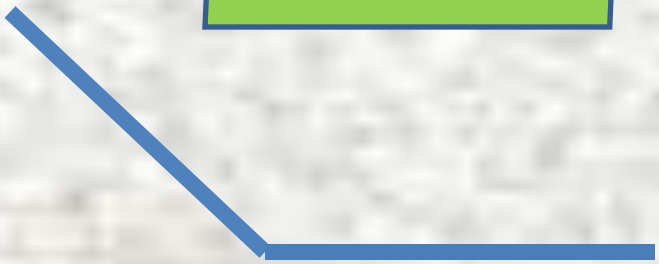

Углы в повседневной жизни

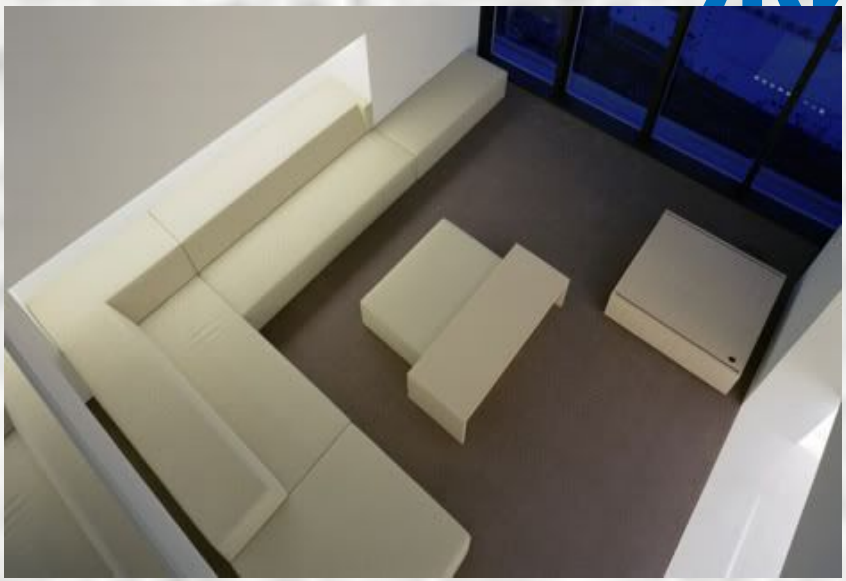

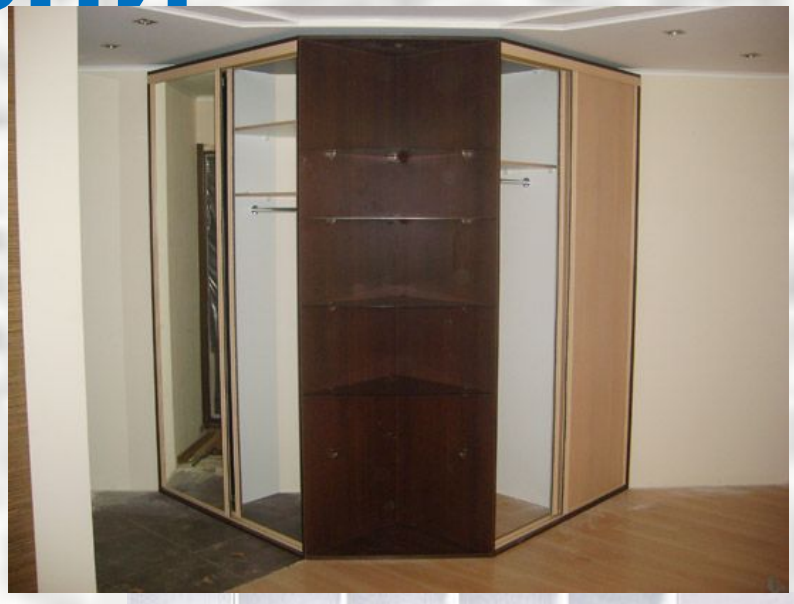

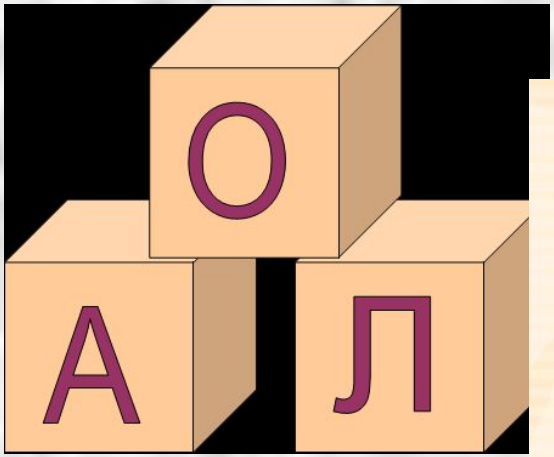

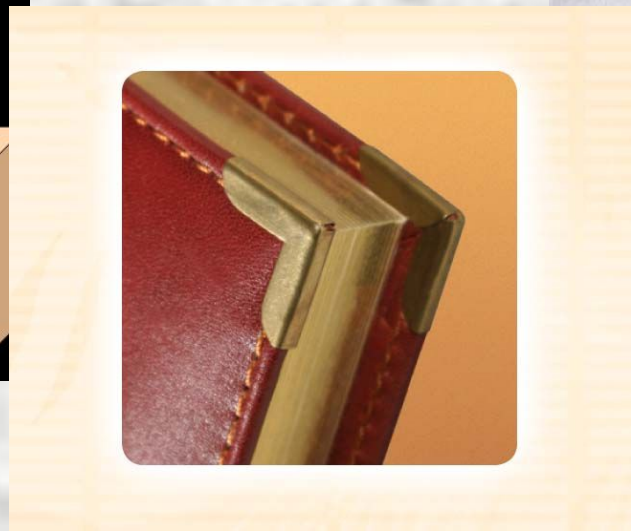

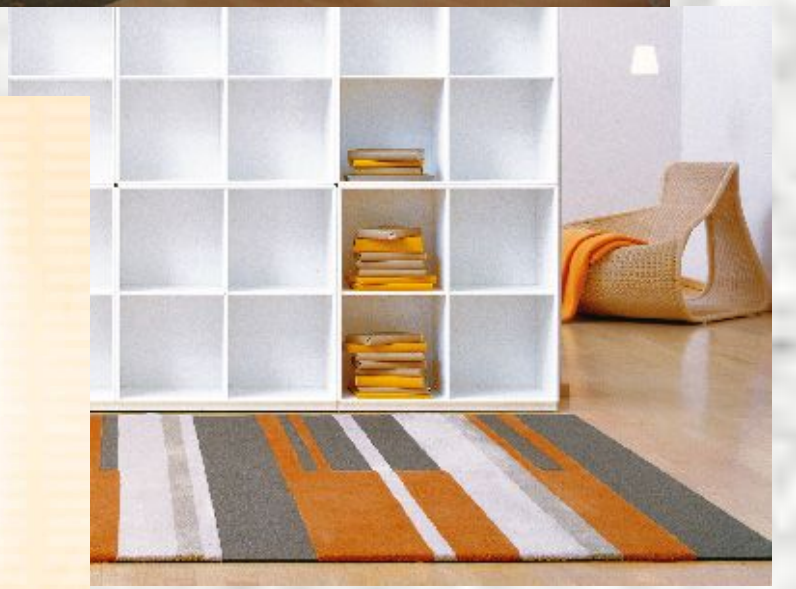

Приборы для измерения углов

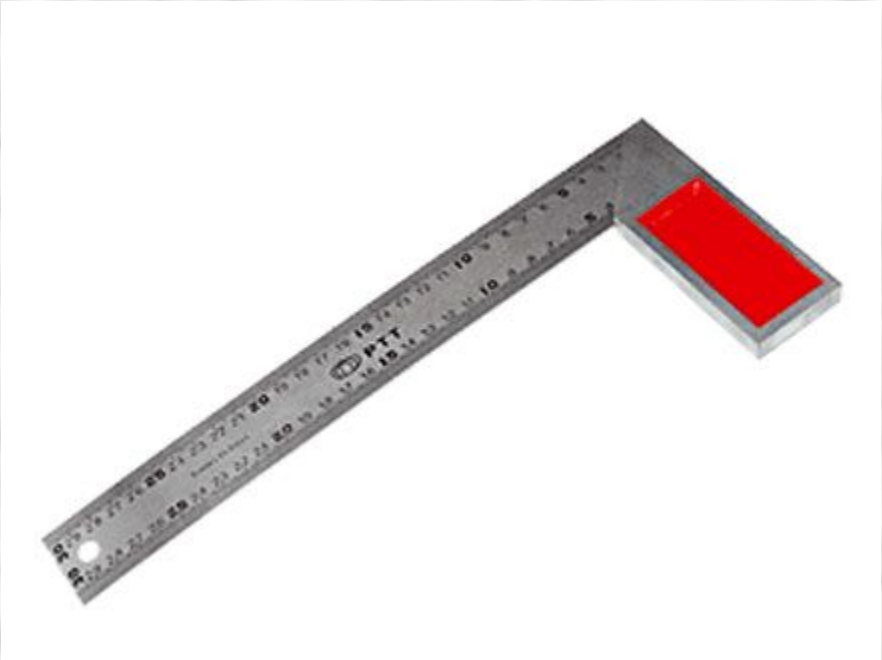

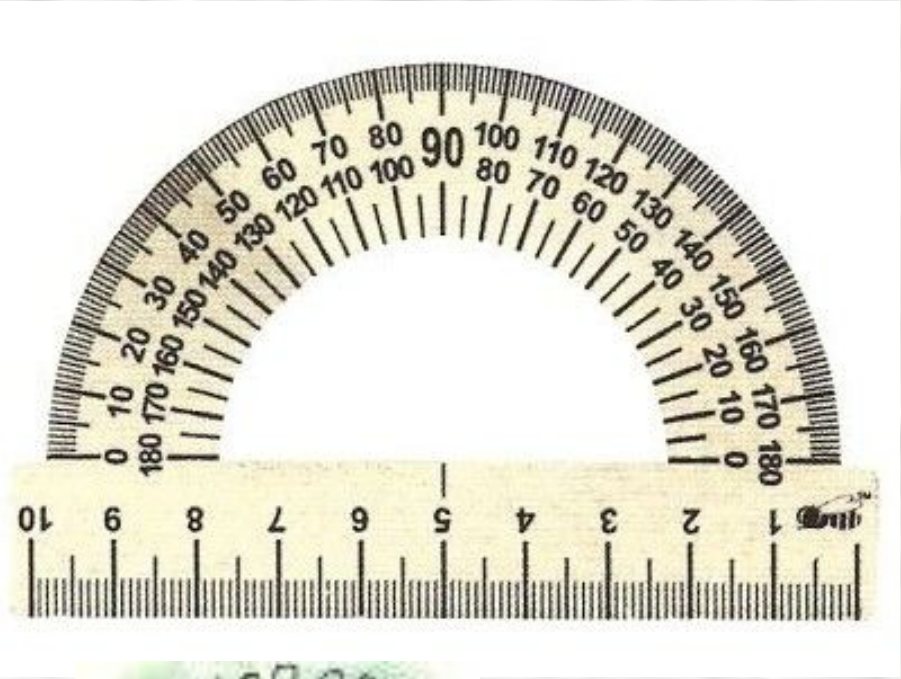

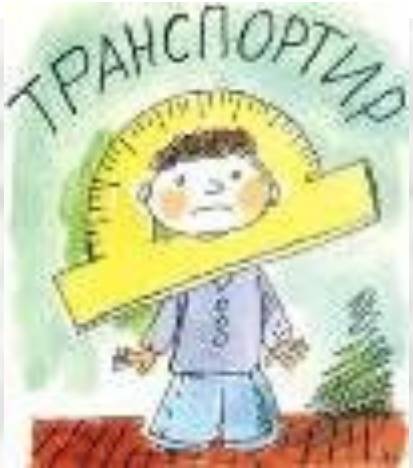

Предназначен для разметки и проверки прямых углов, а также для проверки угла 45 градусов при обработке и сборке изделий.

инструмент для построения и измерения углов.

С помощью чего измеряют угол

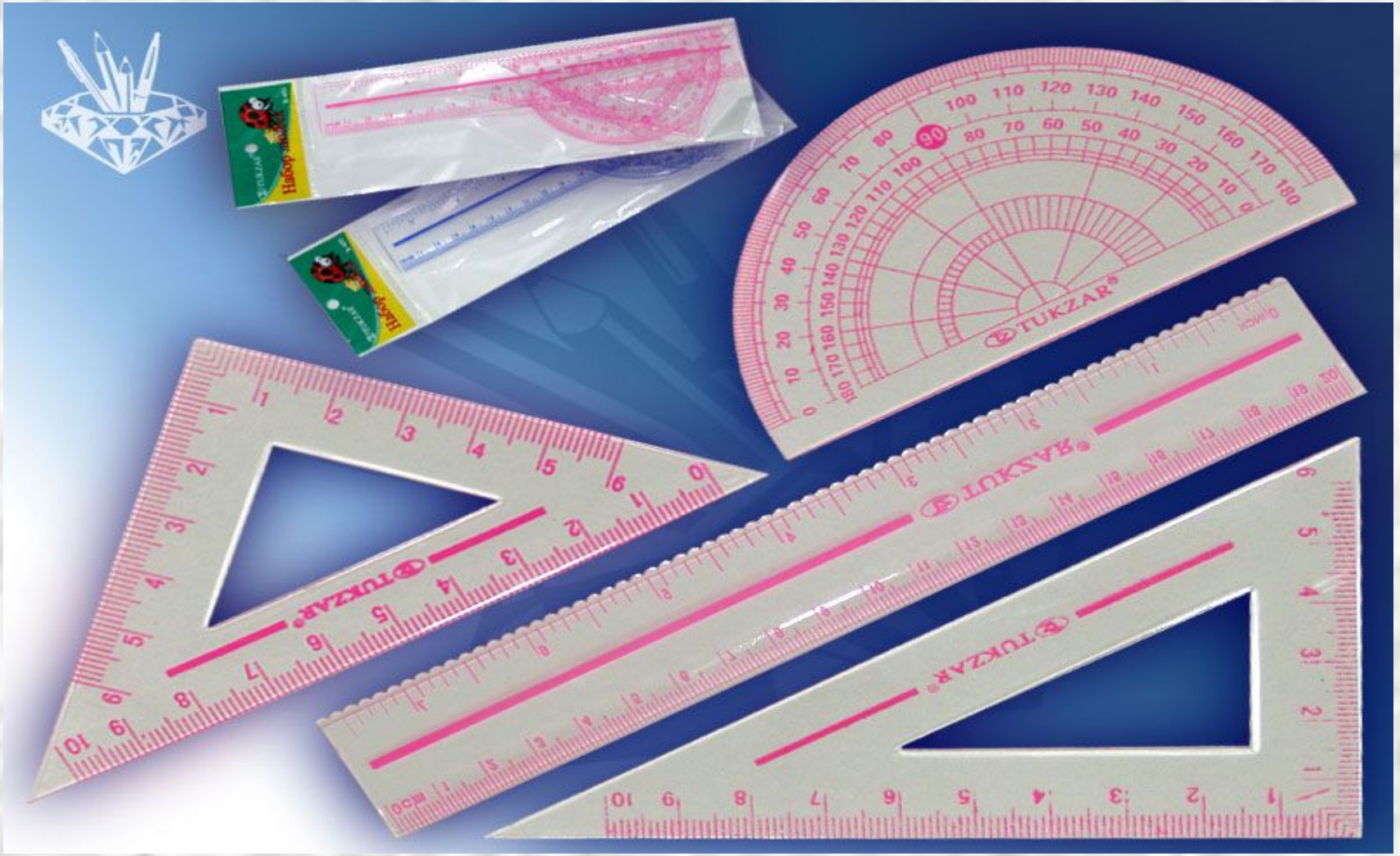

Повторяем

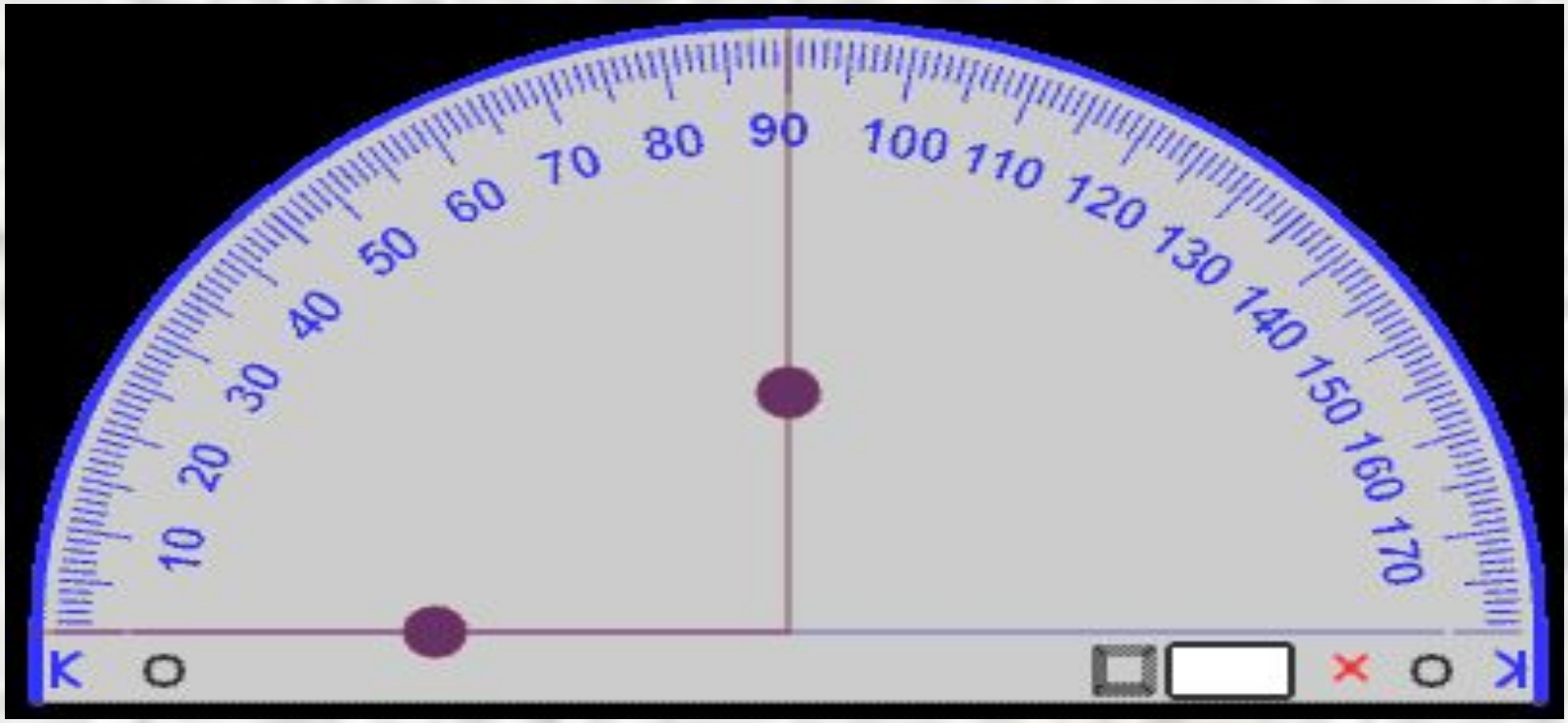

Угол называется прямым, если его величина равна 90°. Угол, меньший 90°, называется острым; больший 90°, но меньший 180° – тупым.

Покажите руками:

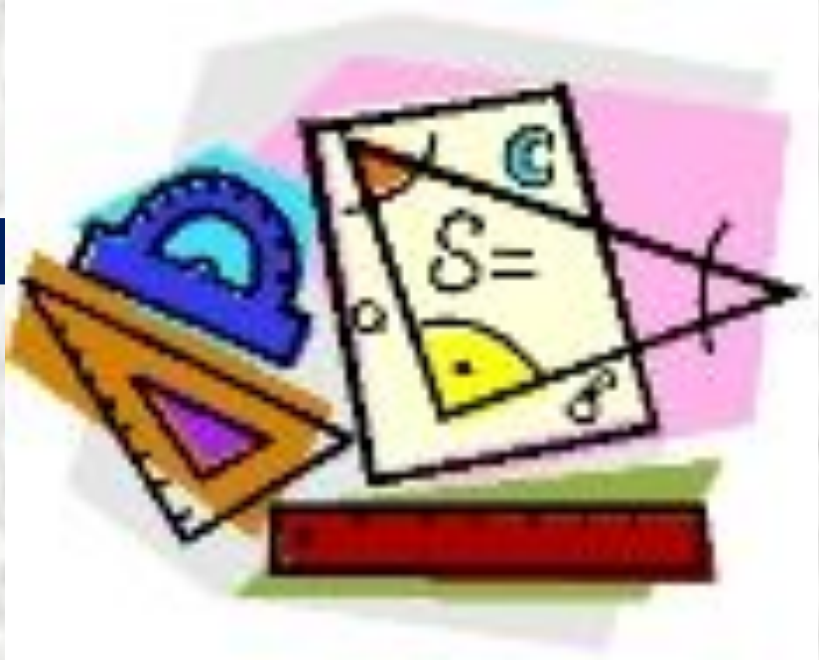

- а) развернутый угол;
- б) прямой угол;
- в) тупой угол;
- г) острый угол

Назовите углы

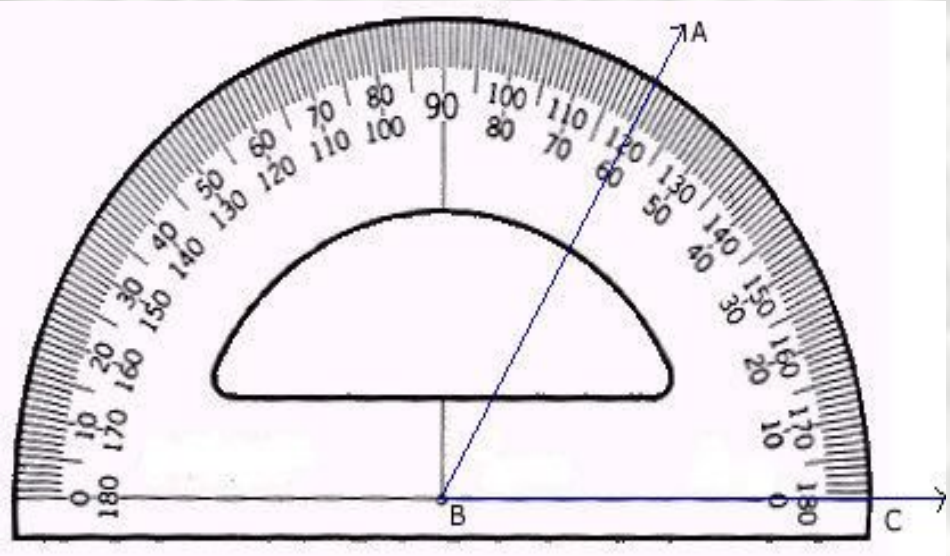

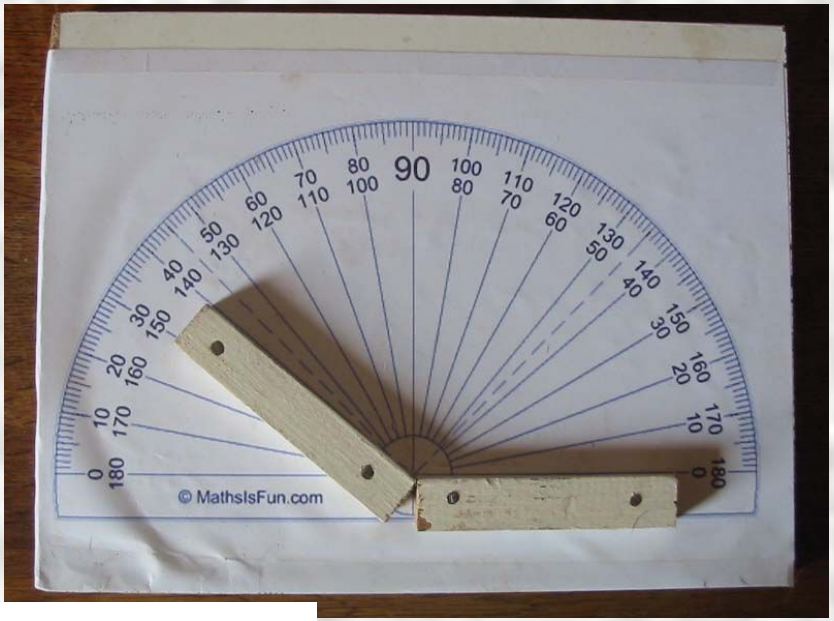

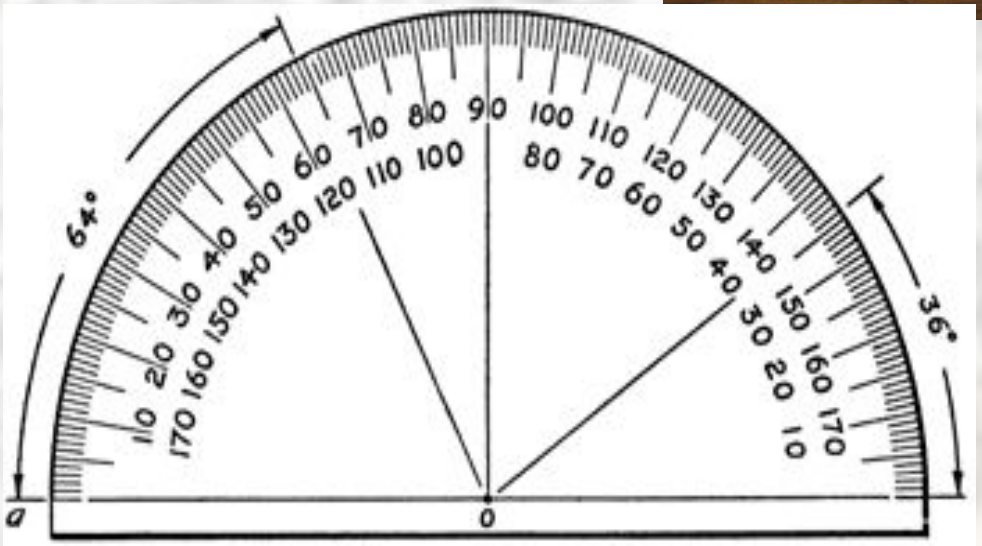

Определите угол x

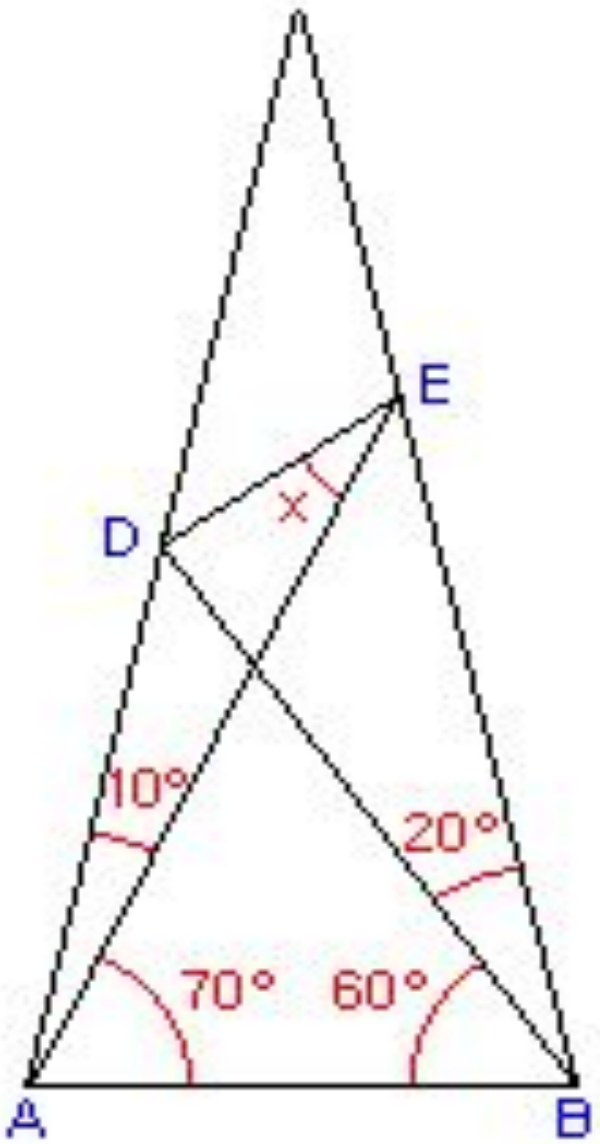

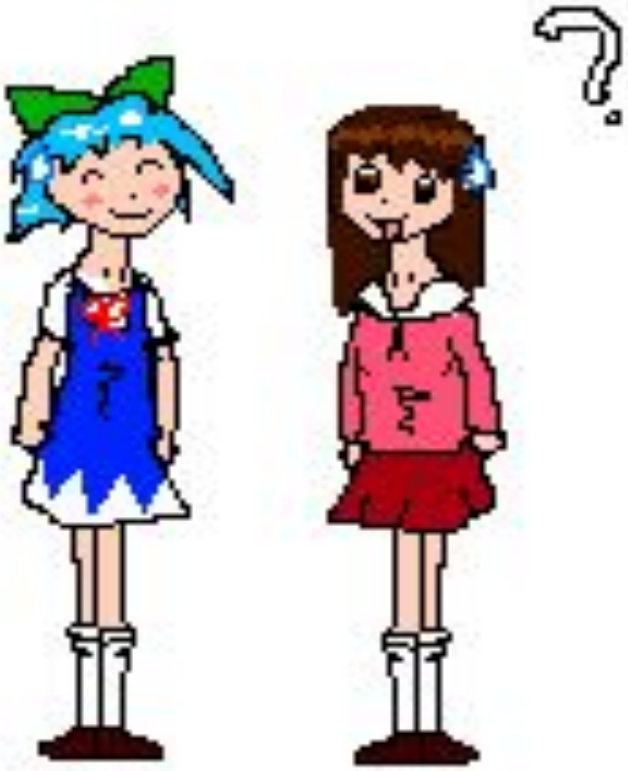

Определите угол

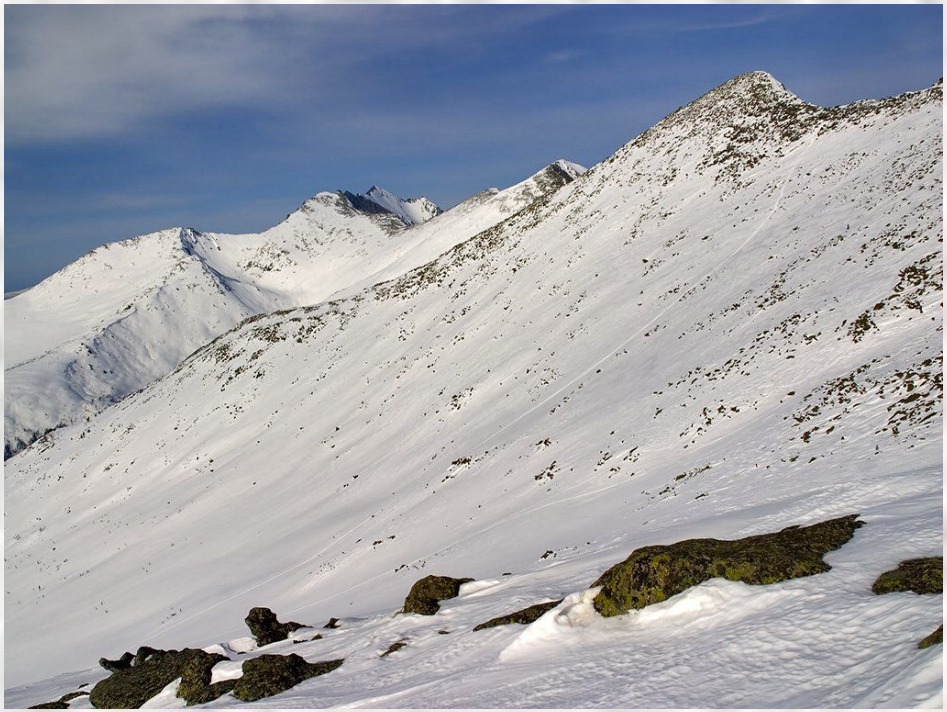

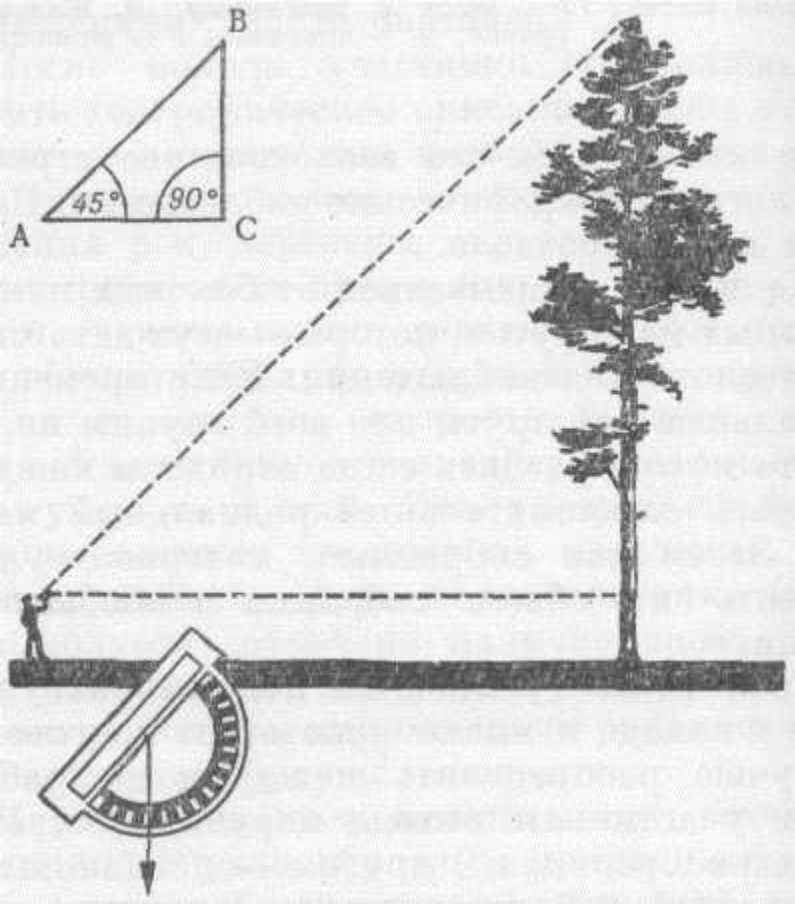

Молодцы

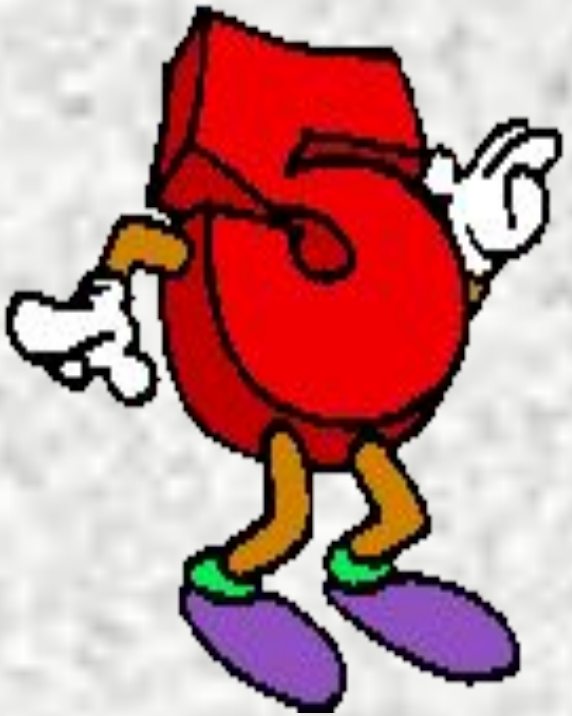

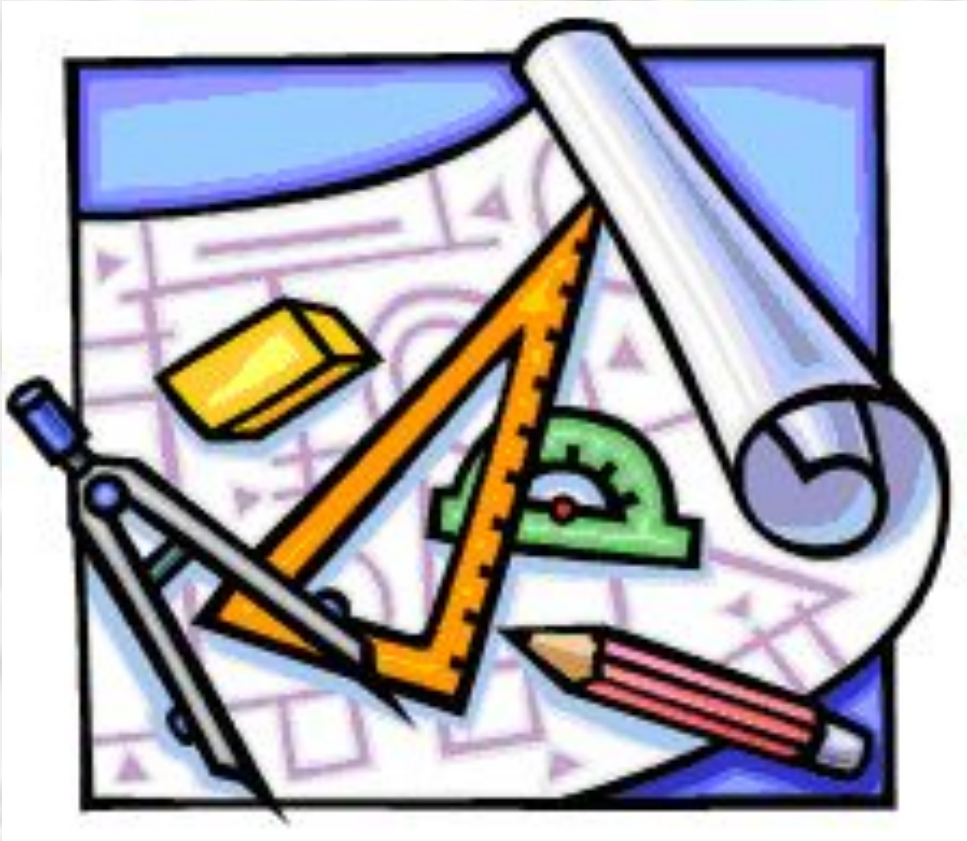

- Презентация выполнена учителем начальных классов МОУ «Гимназия №3»
- Трофименко Оксаной Валерьевной