Виды движения

Геометрия 8 класс.

Шульгина И.А.

Движение.

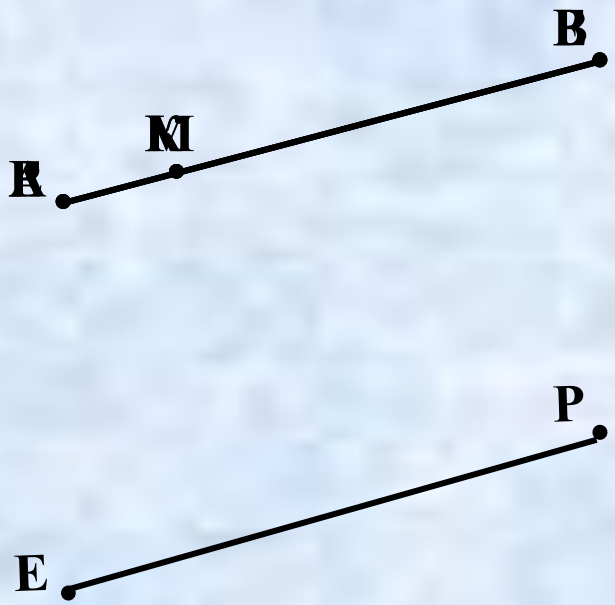

Устно: AB $\xrightarrow{\text{движ}}$ EP

AB = 12см

M є AB, AM = 2 см

M → K

Найти KE.

Ответ: 2 см или 10см.

Симметрия

О симметрия! Гимн тебе пою!
Тебя повсюду в мире узнаю
Ты в Эйфелевой башне, в малой мошке,
Ты в елочке, что у лесной дорожки.
С тобою в дружбе и тюльпан и роза

Симметрия относительно точки.

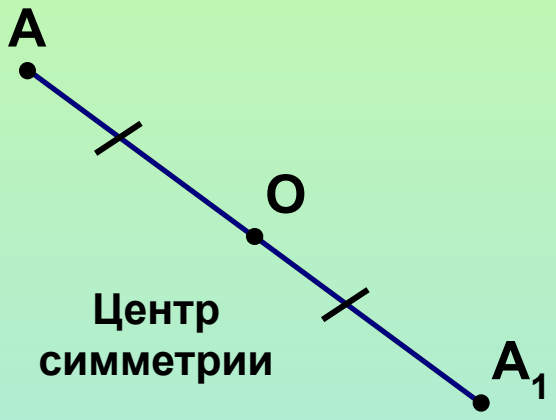

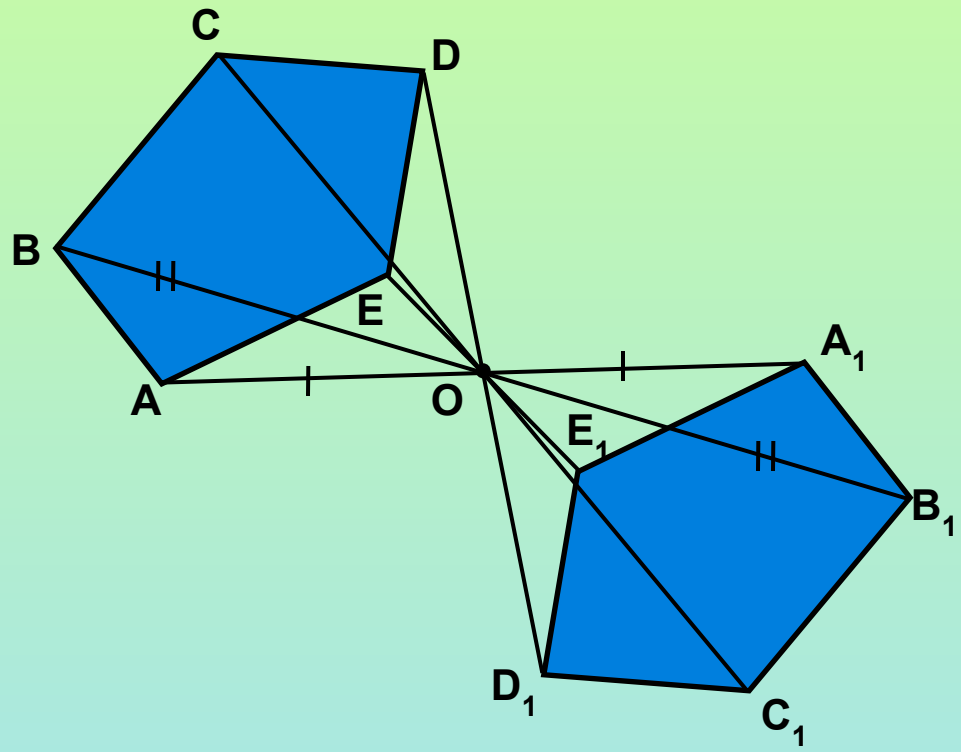

Точка A_1 симметрична точке A относительно точки O

$$A \xrightarrow{Z_O} A_1$$

$$ABCDE \xrightarrow{Z_O} A_1B_1C_1D_1E_1$$

Центрально-симметричная фигура

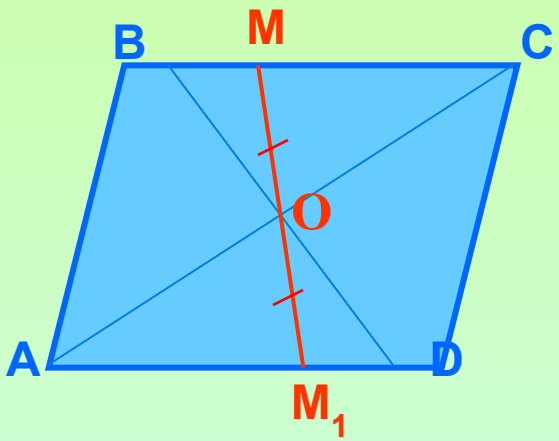

Точка **M** принадлежит параллелограмму <u>ABCD</u>
(**M** произвольная точка)

$$M \xrightarrow{Z_o} M_1$$

Точка M_1 принадлежит параллелограмму <u>ABCD</u>

$$F \xrightarrow{Z_o} F$$

Фигура F центрально-симметричная

Примеры центрально-симметричных фигур

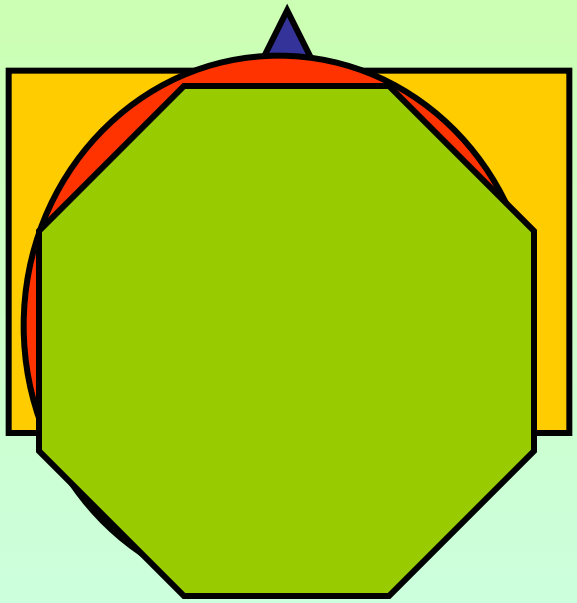

Симметрия вокруг нас

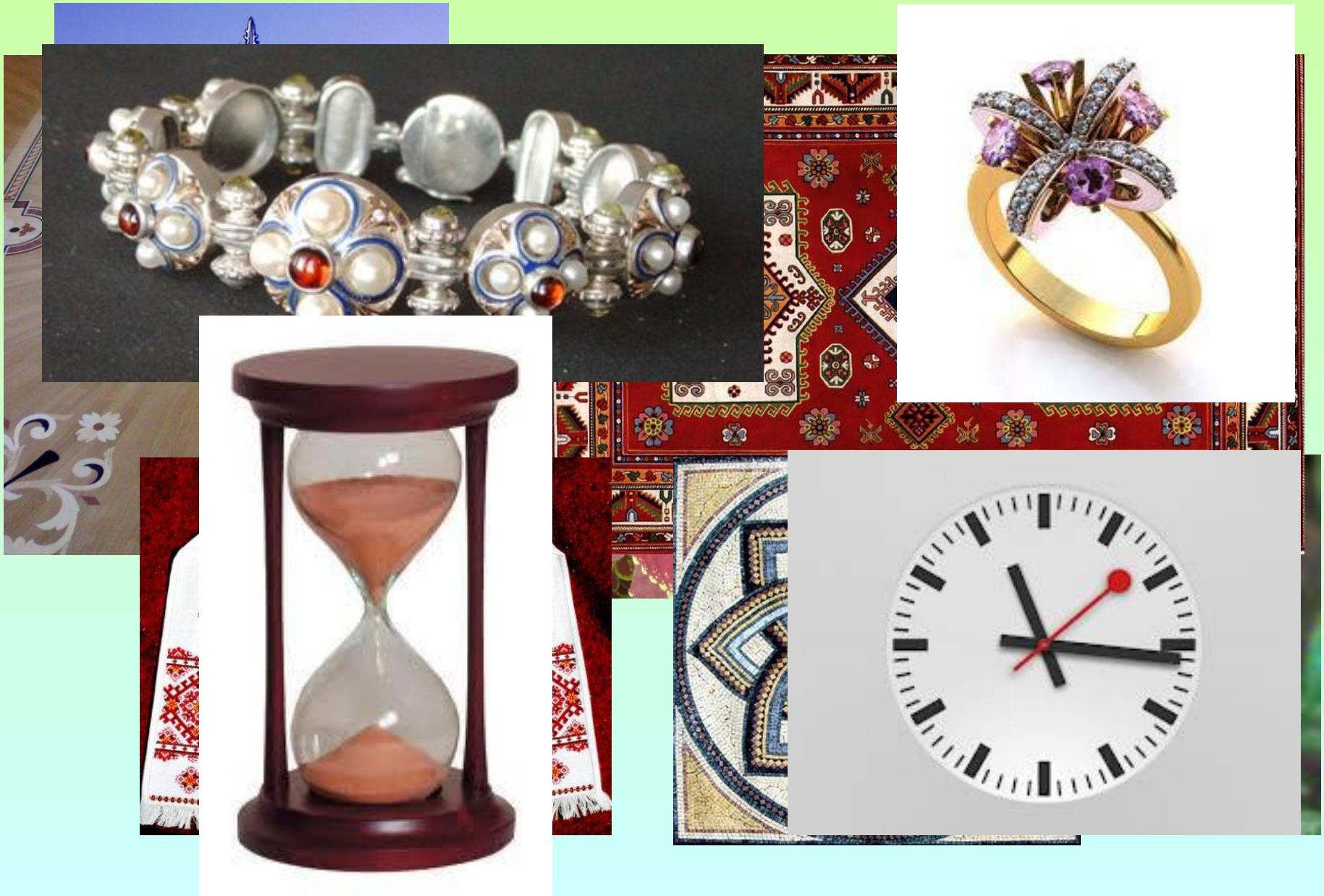

Симметрия относительно прямой.

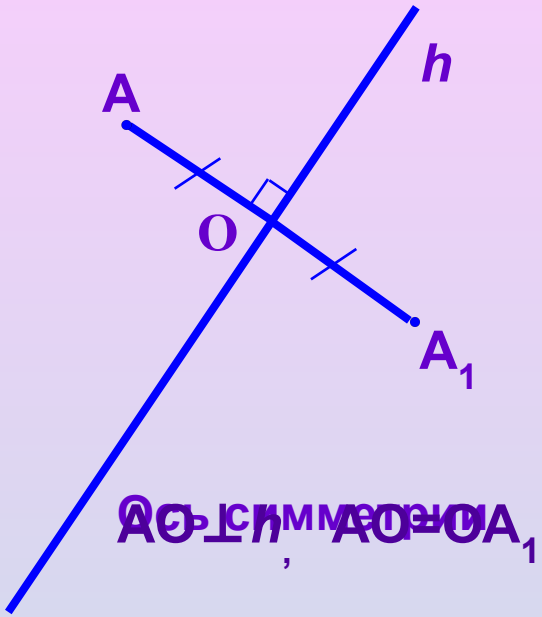

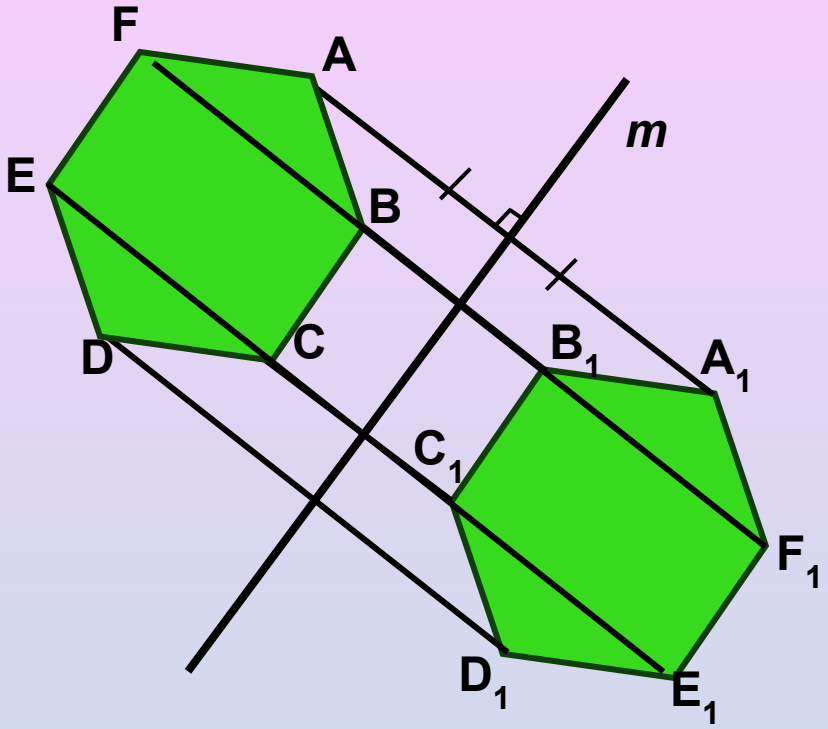

Ось симметрии

$AO \perp h$, $AO = OA_1$

Точка A_1 симметрична точке A относительно прямой h

$$A \xrightarrow{S_h} A_1$$

$$ABCDEF \xrightarrow{S_m} A_1B_1C_1D_1E_1F_1$$

Фигура симметричная относительно прямой

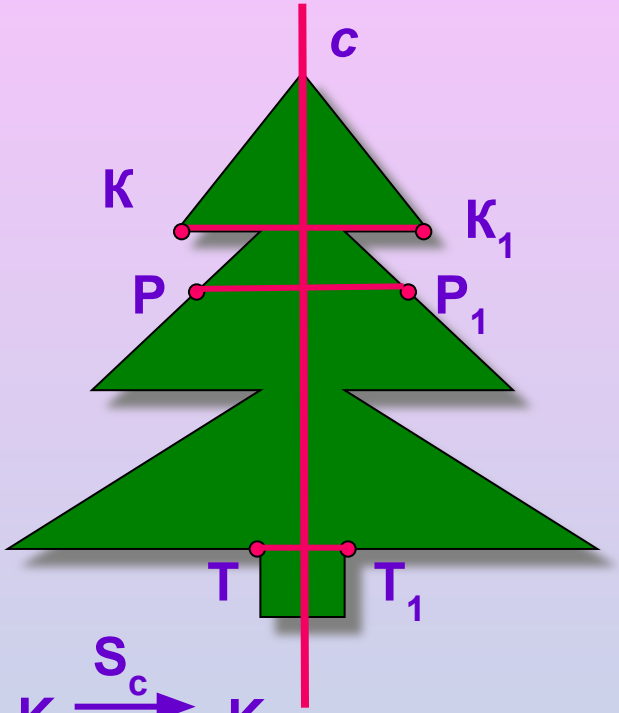

$$K \xrightarrow{S_c} K_1$$
$$P \longrightarrow P_1$$
$$T \longrightarrow T_1$$

Точки фигуры переходят в точки <u>этой же фигуры</u>

$$F \xrightarrow{S_c} F$$

Примеры фигур имеющих ось симметрии

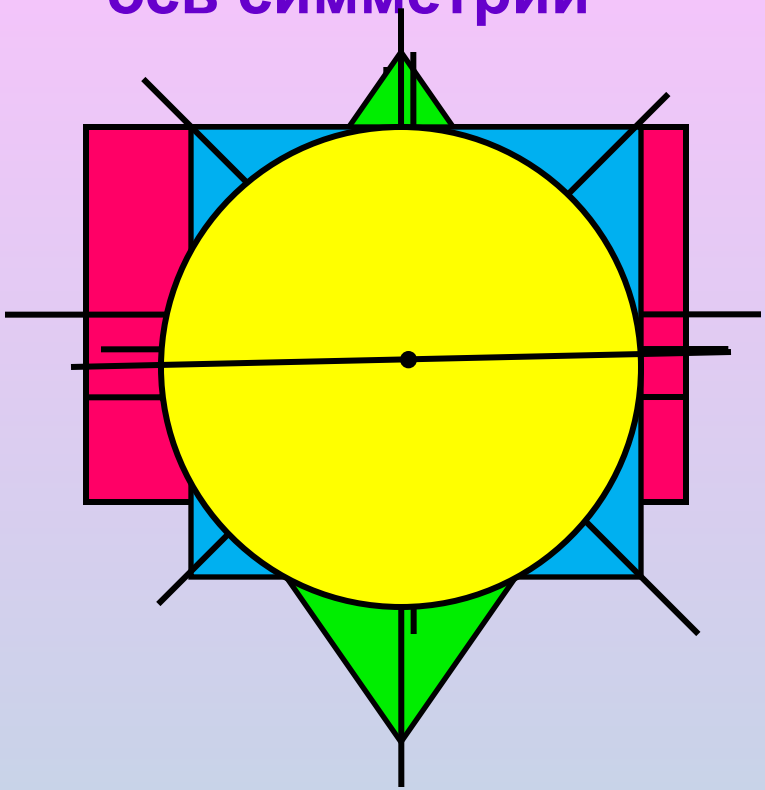

Осевая симметрия вокруг нас

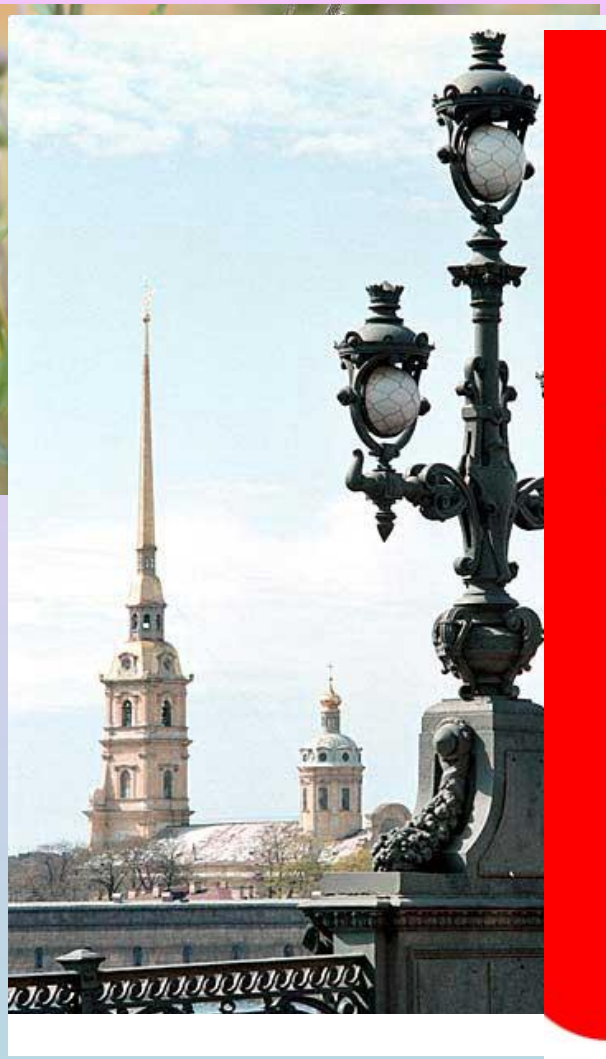

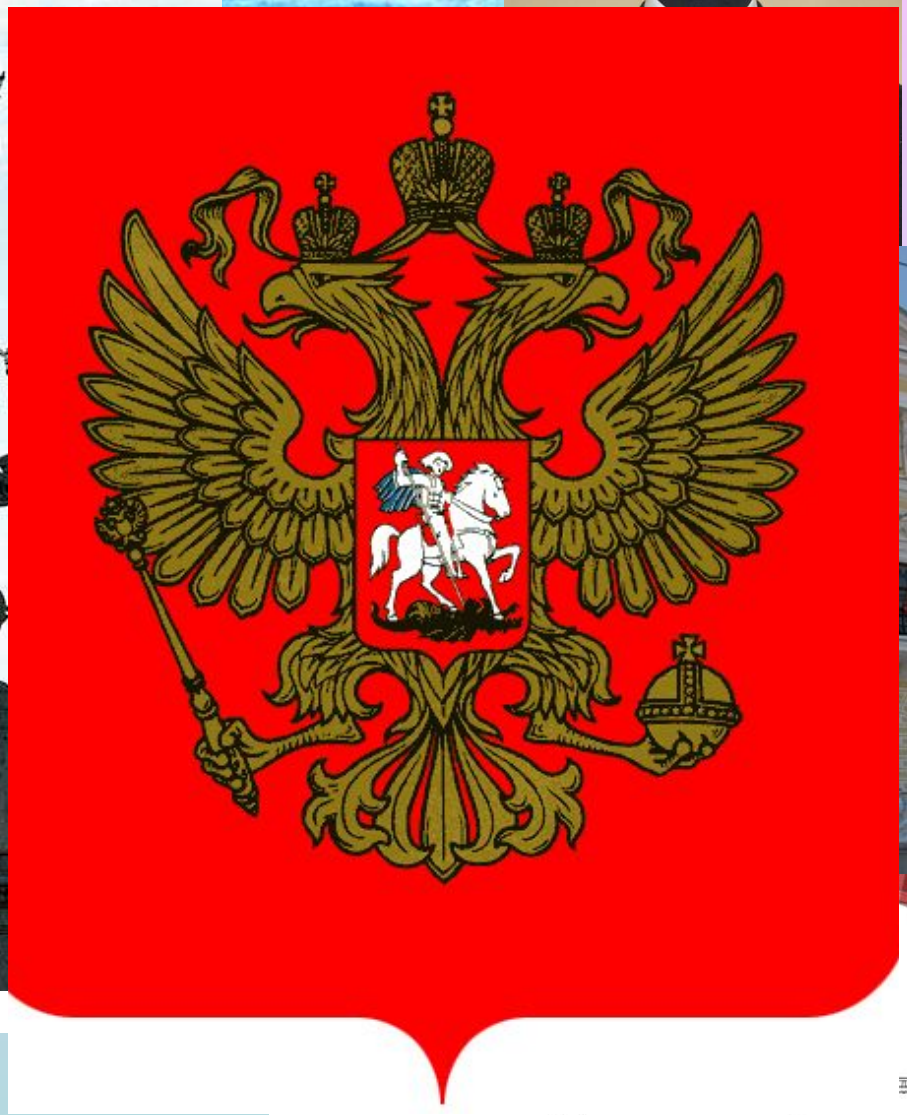

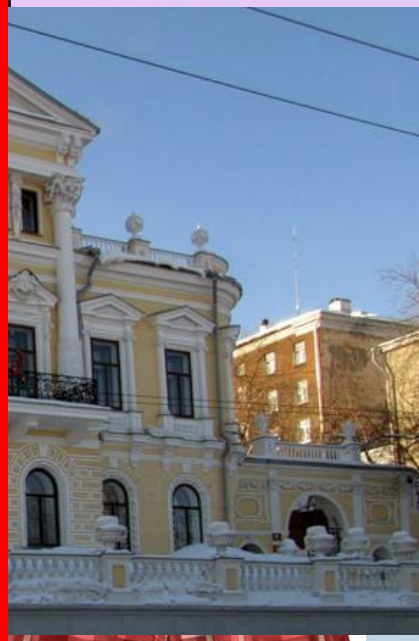

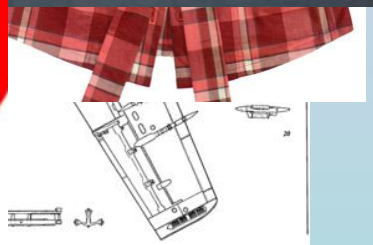

"Симметрия, как бы широко или узко мы не понимали это слово, есть идея, с помощью которой человек пытался объяснить и создать порядок, красоту и совершенство".

Герман Вейль

Поворот

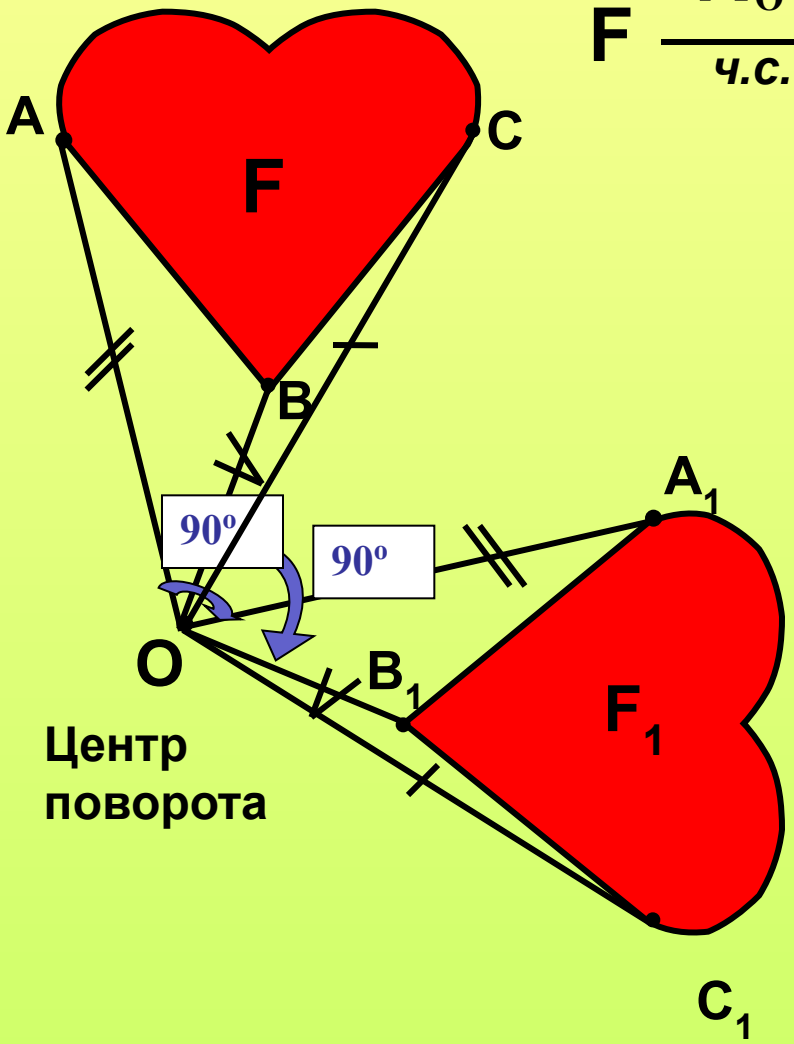

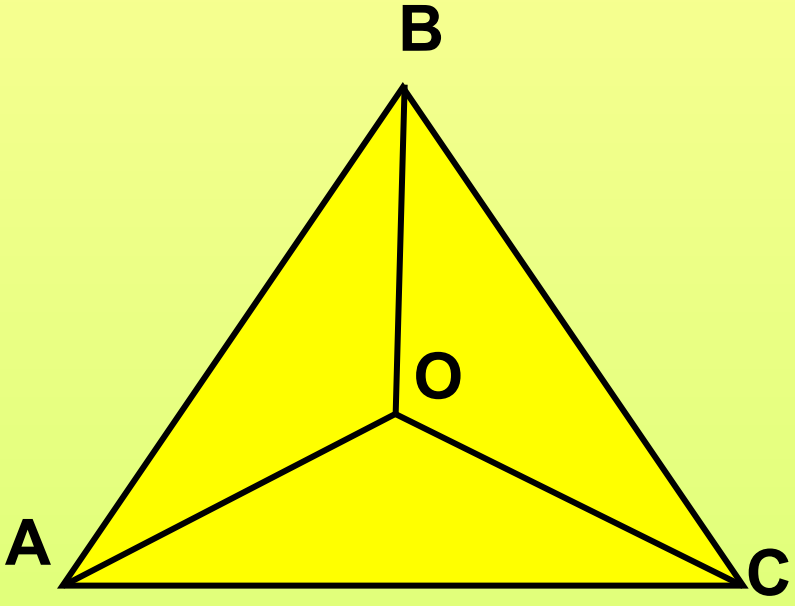

$$F \xrightarrow[\text{ч.с.}]{R_O^{90^\circ}} F_1$$

$$\Delta ABC \xrightarrow[\text{пр.ч.с.}]{R_O^{120^\circ}} \Delta CAB$$

Поворотная симметрия вокруг нас

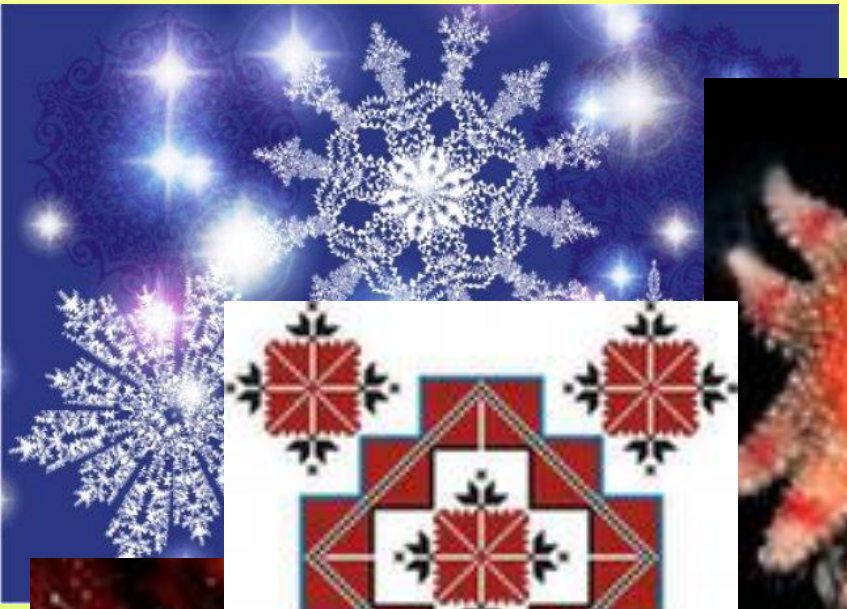

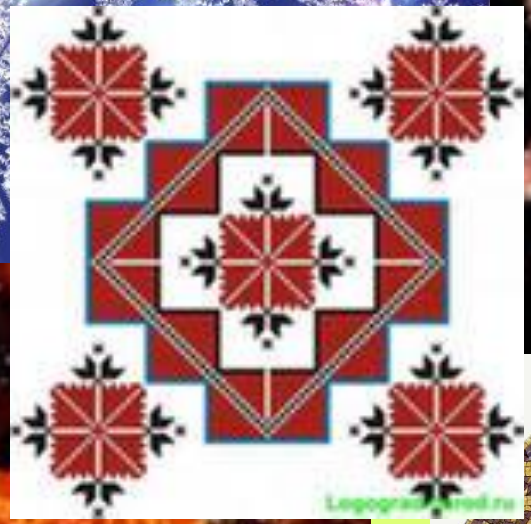

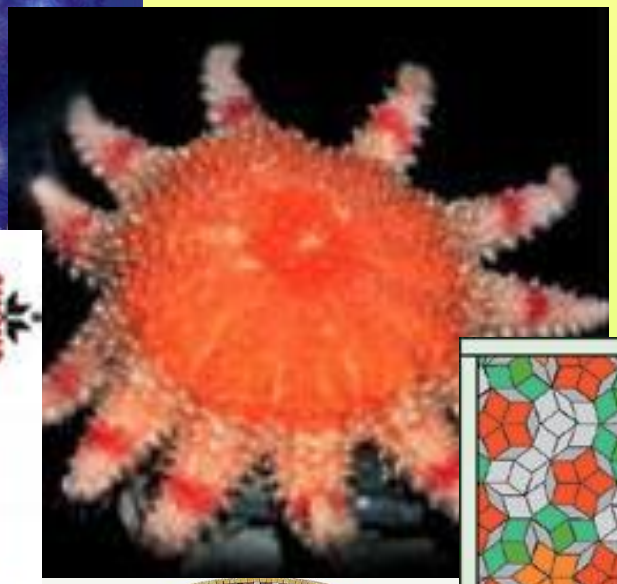

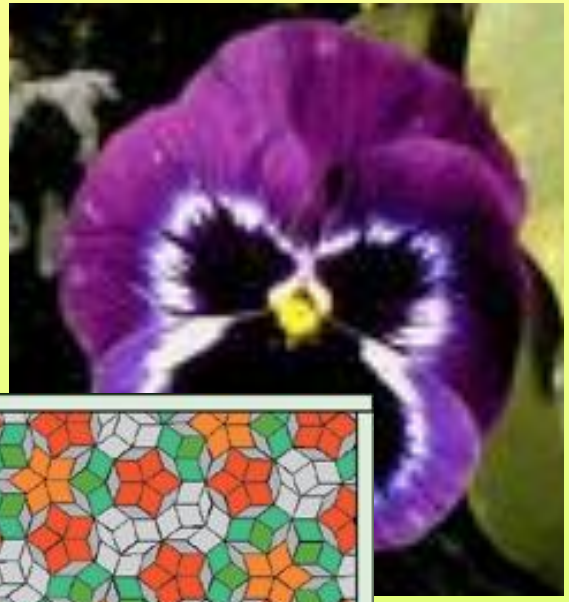

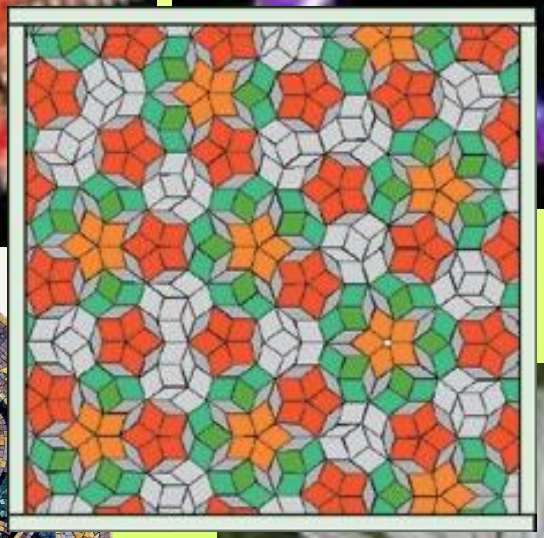

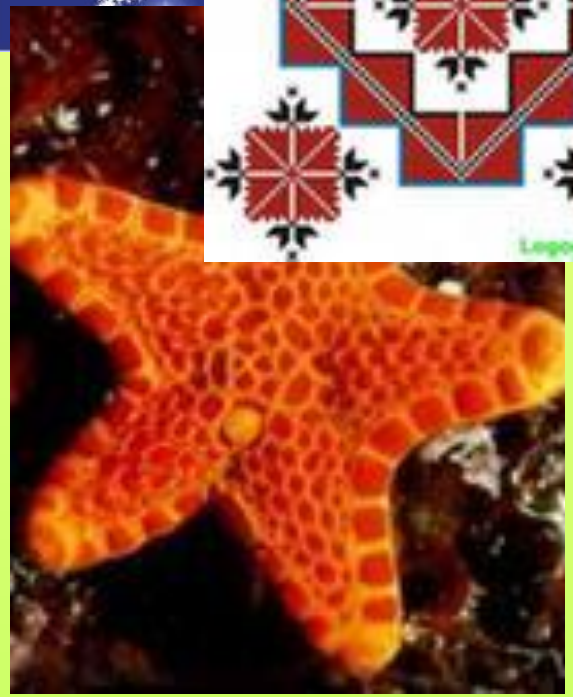

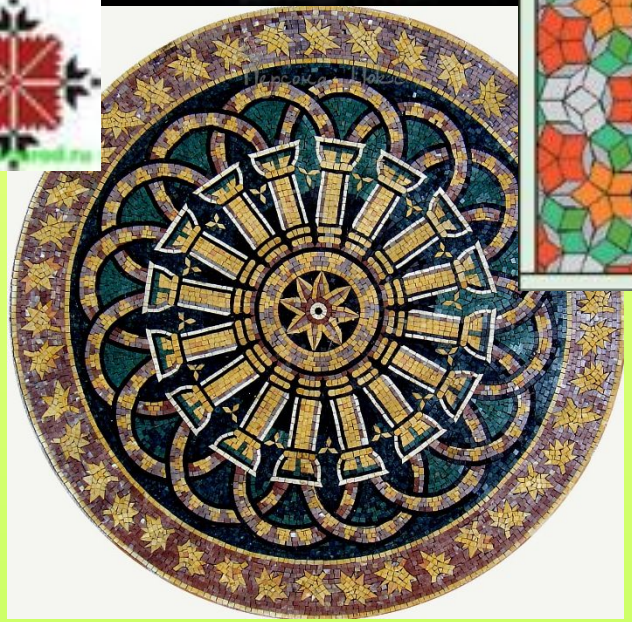

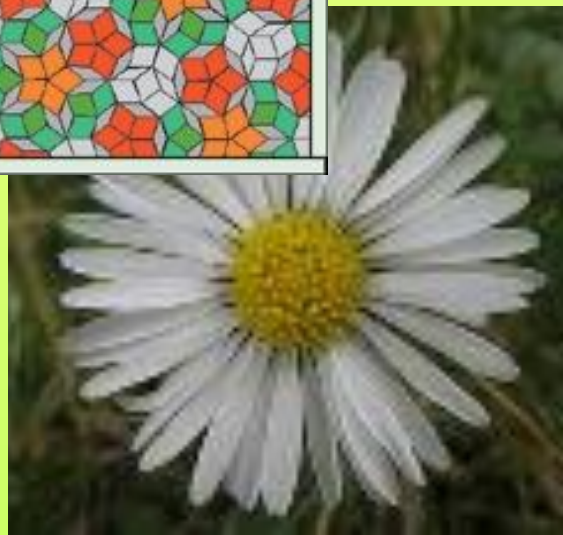