Урок – презентация.

Составители:
Каплунова Зоя Николаевна
Шахавалова Татьяна Георгиевна
МОУ «СОШ № 37»
г. Кемерово

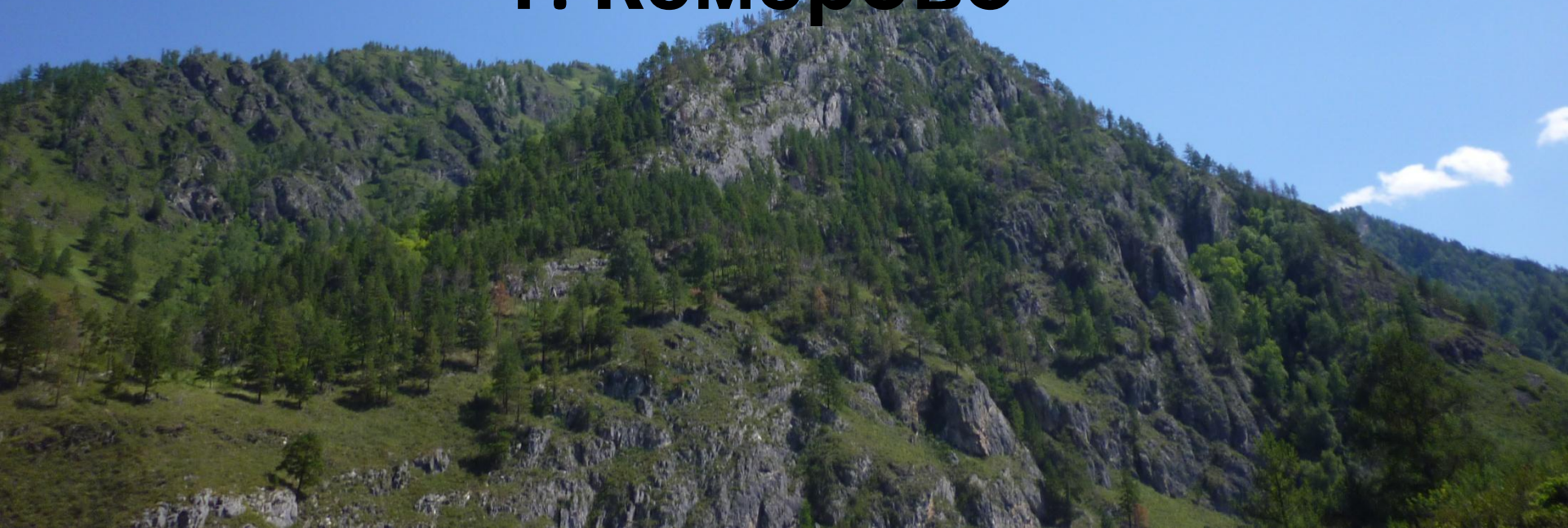

Урок – состязание по теме: «Виды углов. Измерение углов». 5 класс

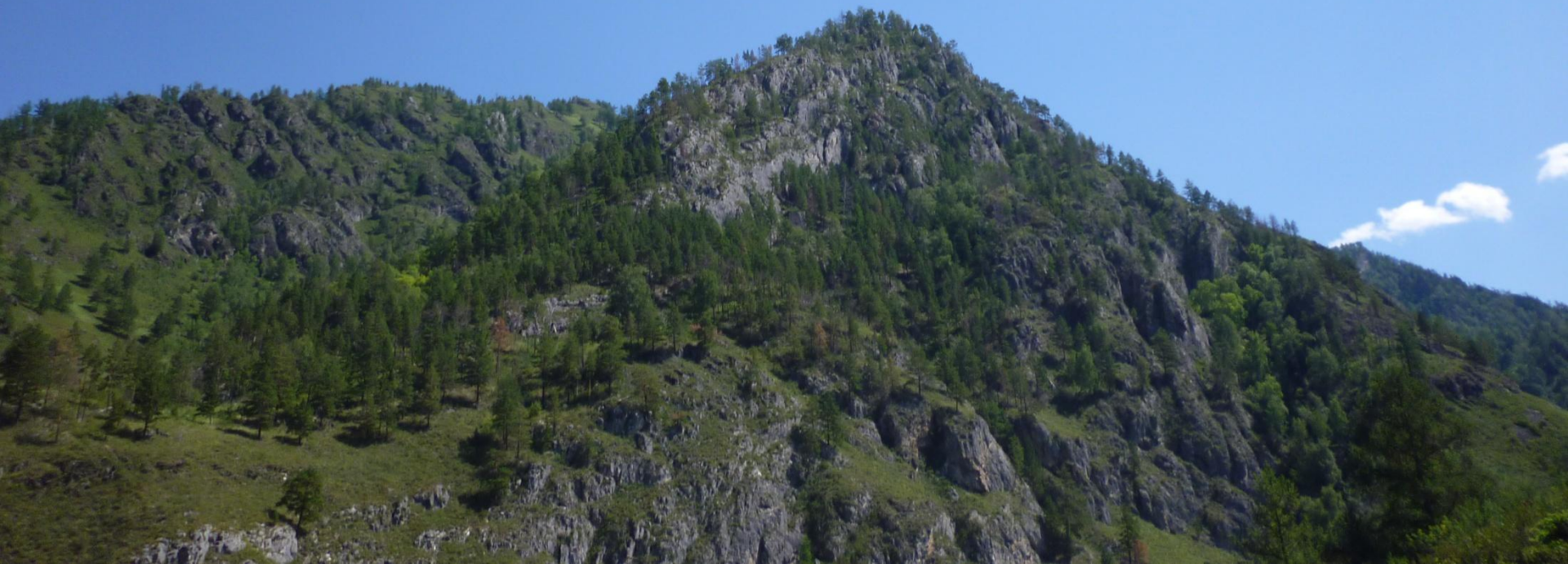

Цель:

- повторить и закрепить основные вопросы по данной теме; познакомиться на практике со свойством суммы углов в треугольнике;
- развивать геометрическую интуицию, глазомер;
- воспитывать познавательный интерес к предмету и аккуратность.

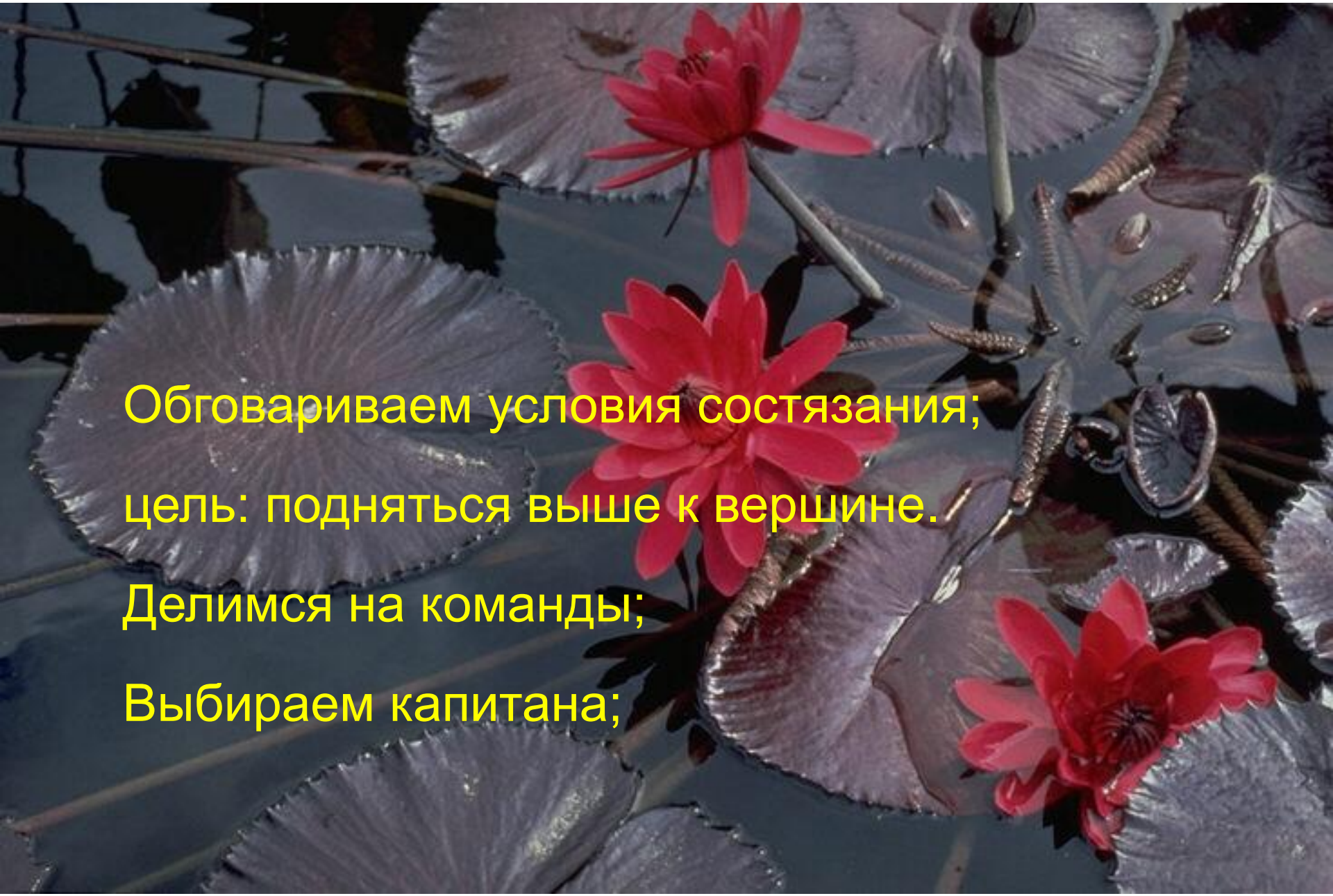

Обговариваем условия состязания;

цель: подняться выше к вершине.

Делимся на команды;

Выбираем капитана;

У Г О Л

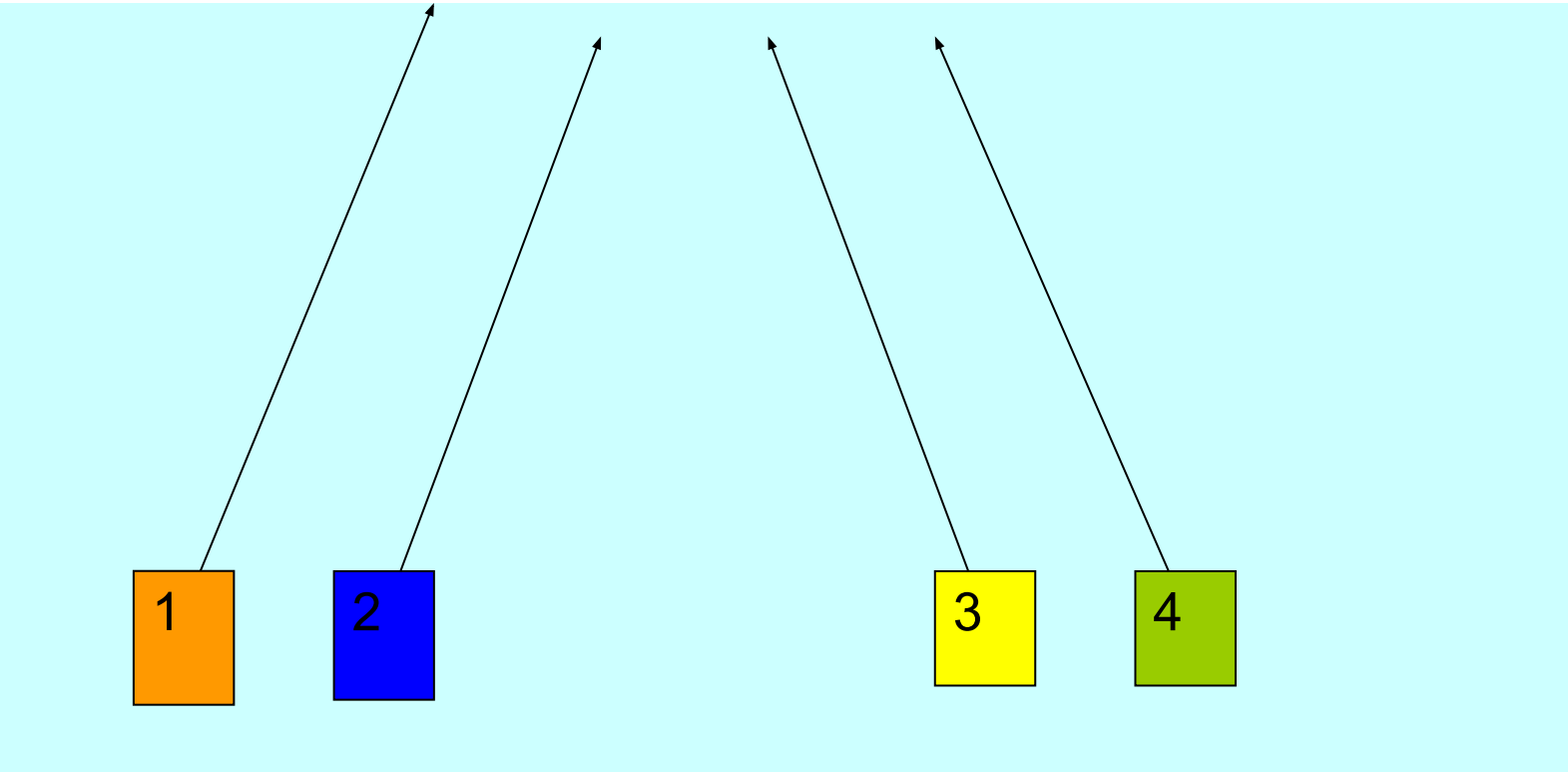

У - умные, Г - грамотные,
О - организованные, Л - любознательные

Найдите на этом рисунке острые, тупые и прямые углы

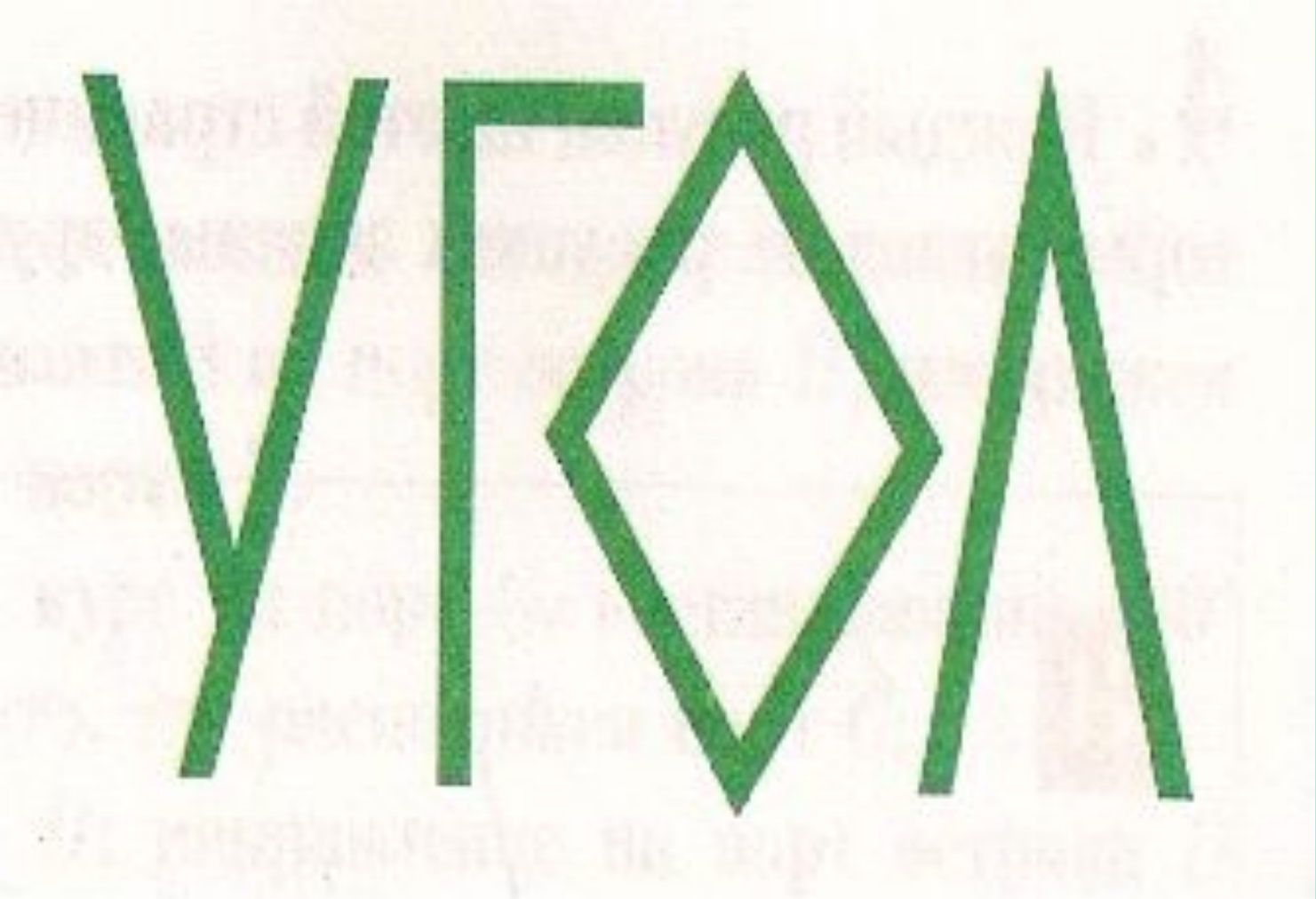

Проверь свой глазомер

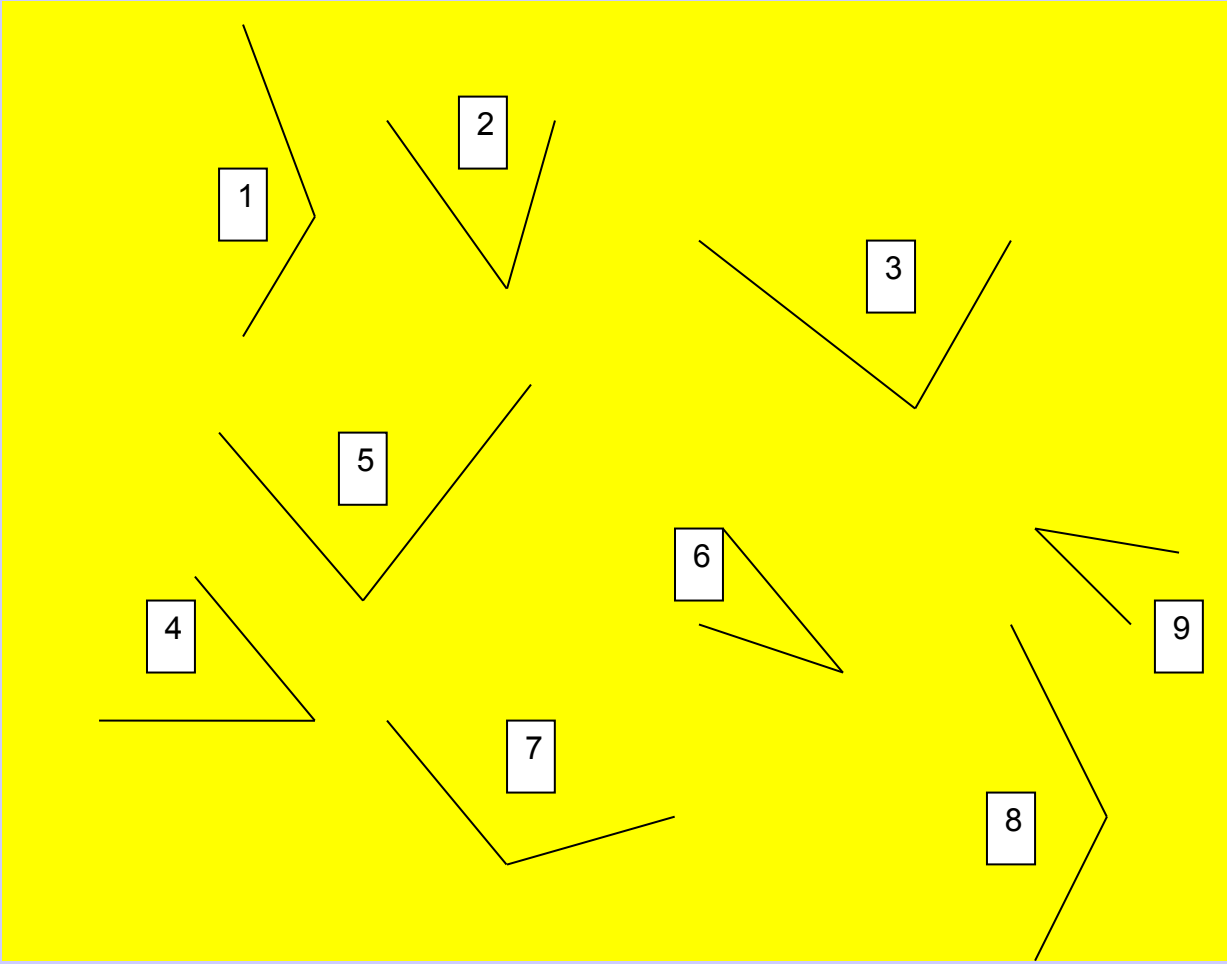

Определить *на глаз* равные между собой углы.

Определить градусную меру углов по рисунку

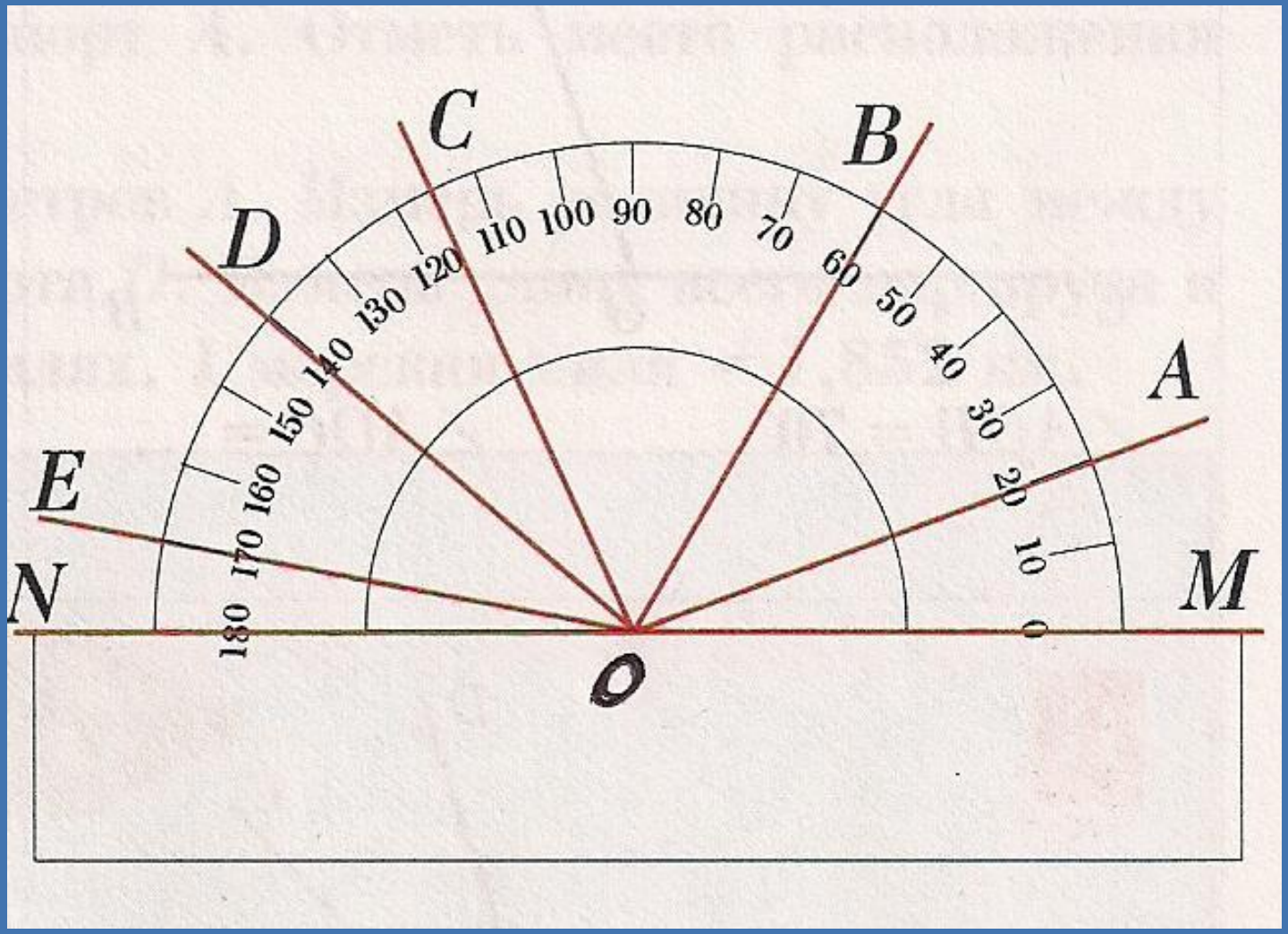

1 команда	2 команда	3 команда	4 команда
∟AOM=	∟BOM=	∟DOM =	∟EOM=
∟COA=	∟DOB=	∟NOC=	∟EOC=

Найти и вычеркнуть лишнее слово

1) внутренний
острый
вывернутый
тупой
прямой

2) тупые
вертикальные
прямые
снежные
острые

Найти и вычеркнуть лишний рисунок

3) 4)

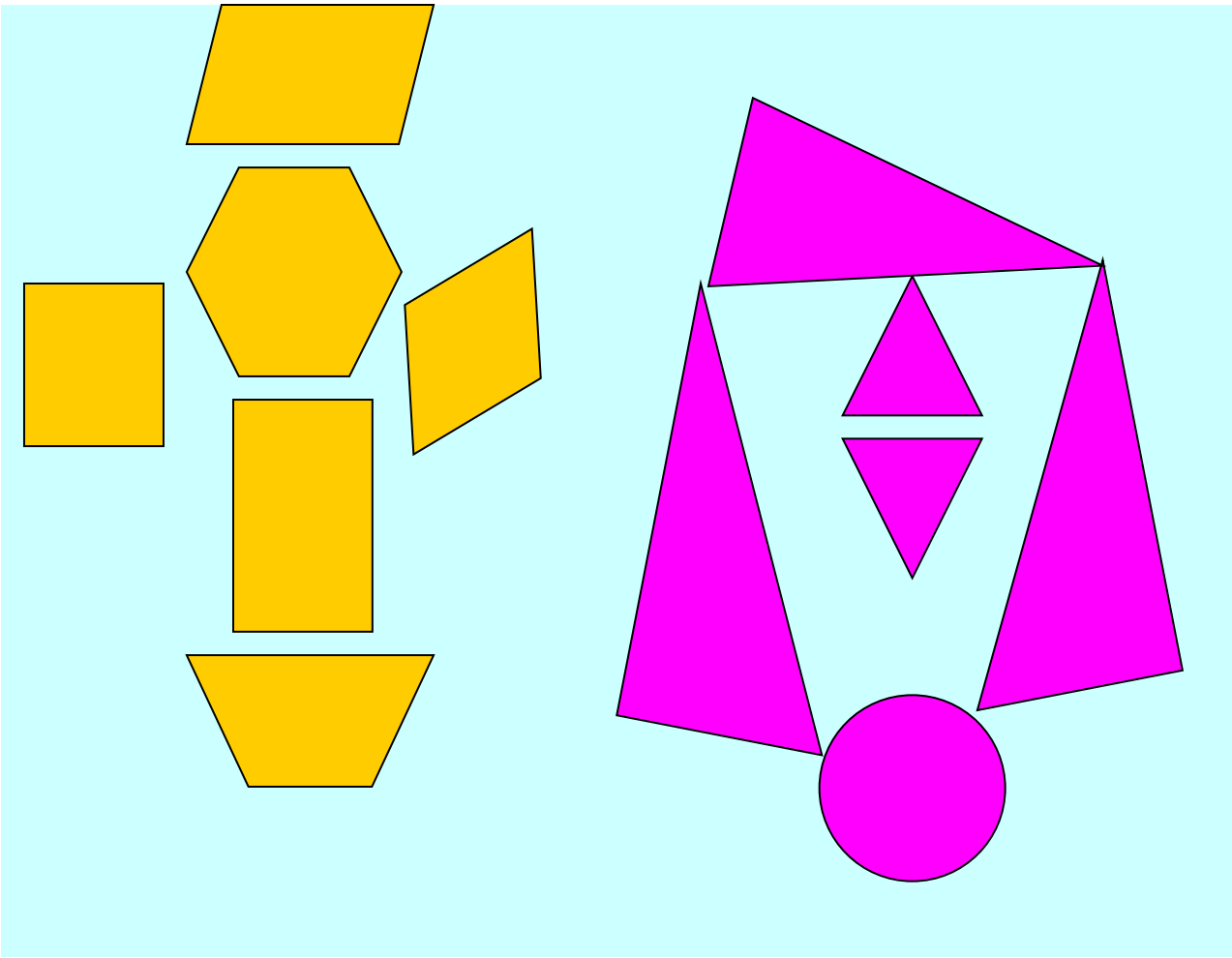

На всех часах определить градусную меру угла между маленькой и большой стрелкой

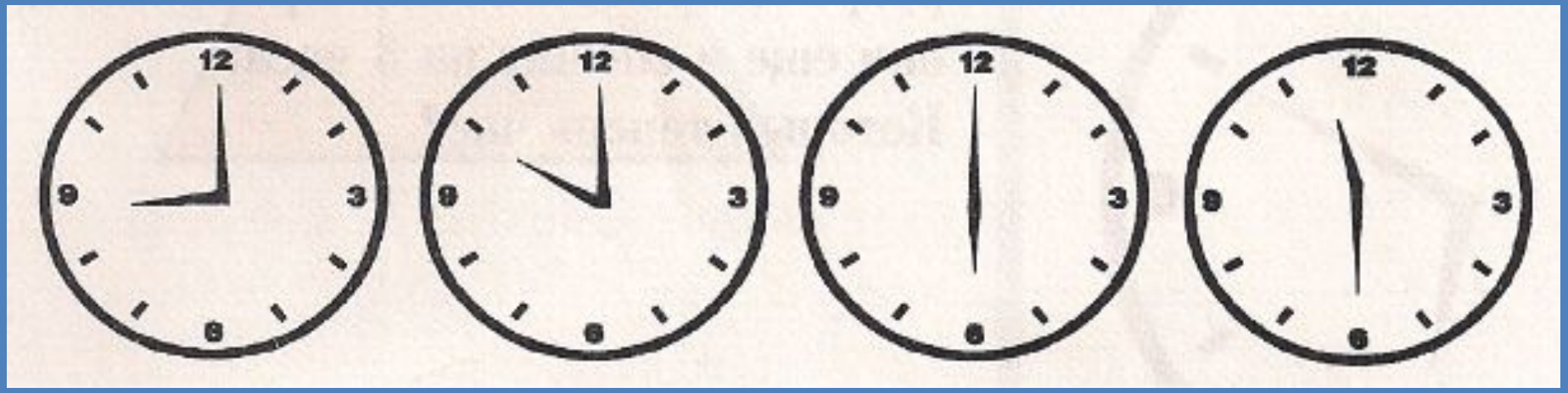

№1 №2 №3 №4

Исследовательская работа. Определить сумму углов в треугольнике. Сделать вывод.

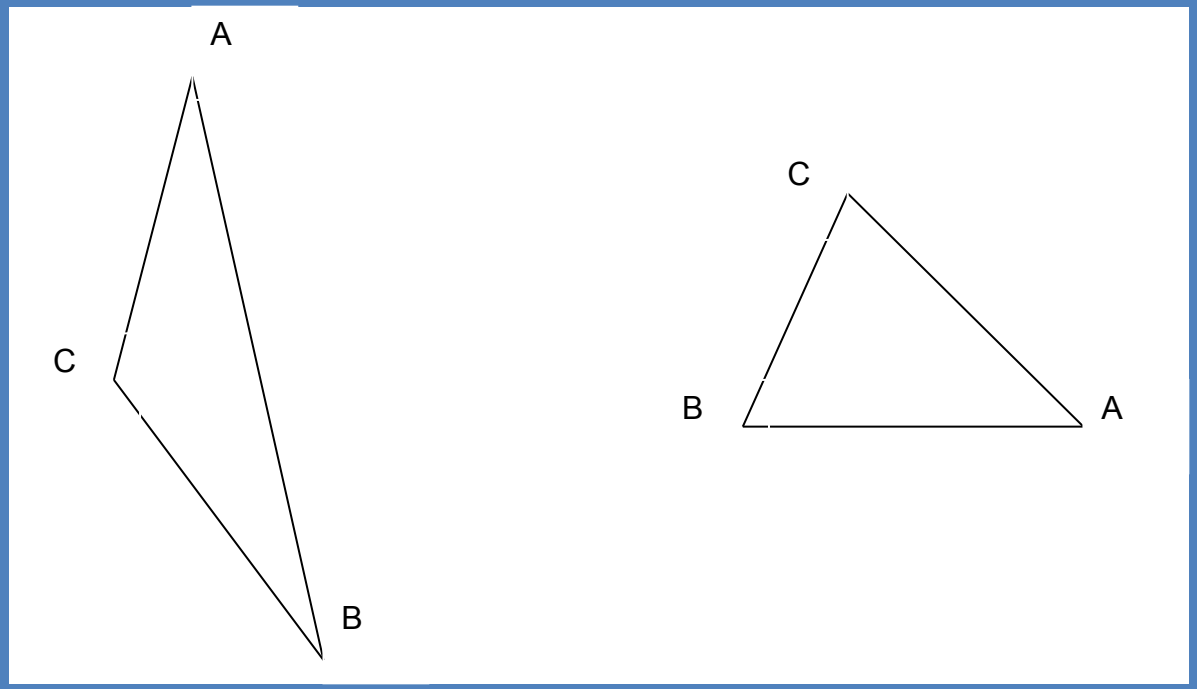

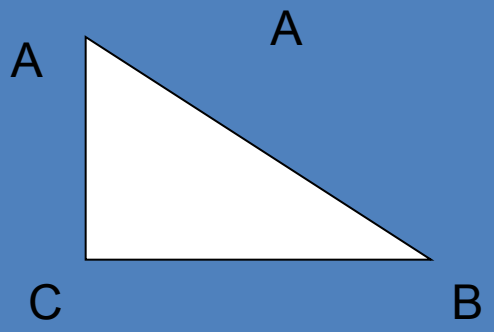

$\angle A$	
$\angle B$	
$\angle C$	
$\angle A + \angle B + \angle C$	

Пользуясь рисунком, ответить на вопросы:

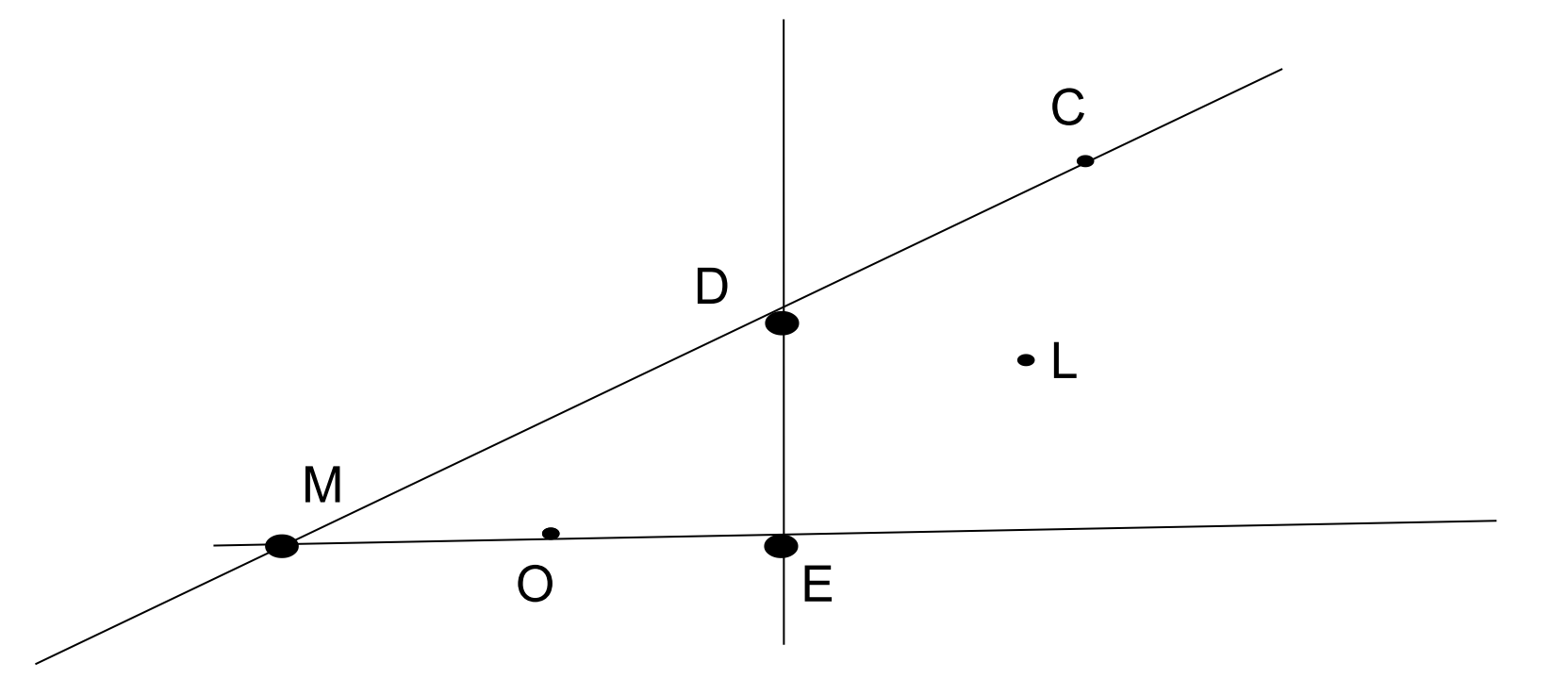

1. Точка … не лежит на луче DM, но лежит на луче MD.

2. Точка … является вершиной прямого угла.

3. Точка … лежит внутри отрезка MC.

4. Точка … - вершина угла MOE.

5. Точка … не принадлежит ни одной прямой.

6. Точка … - середина отрезка ME.

7. В точке … пересекаются лучи CD и EM.

Оценить сумму градусных мер данных углов

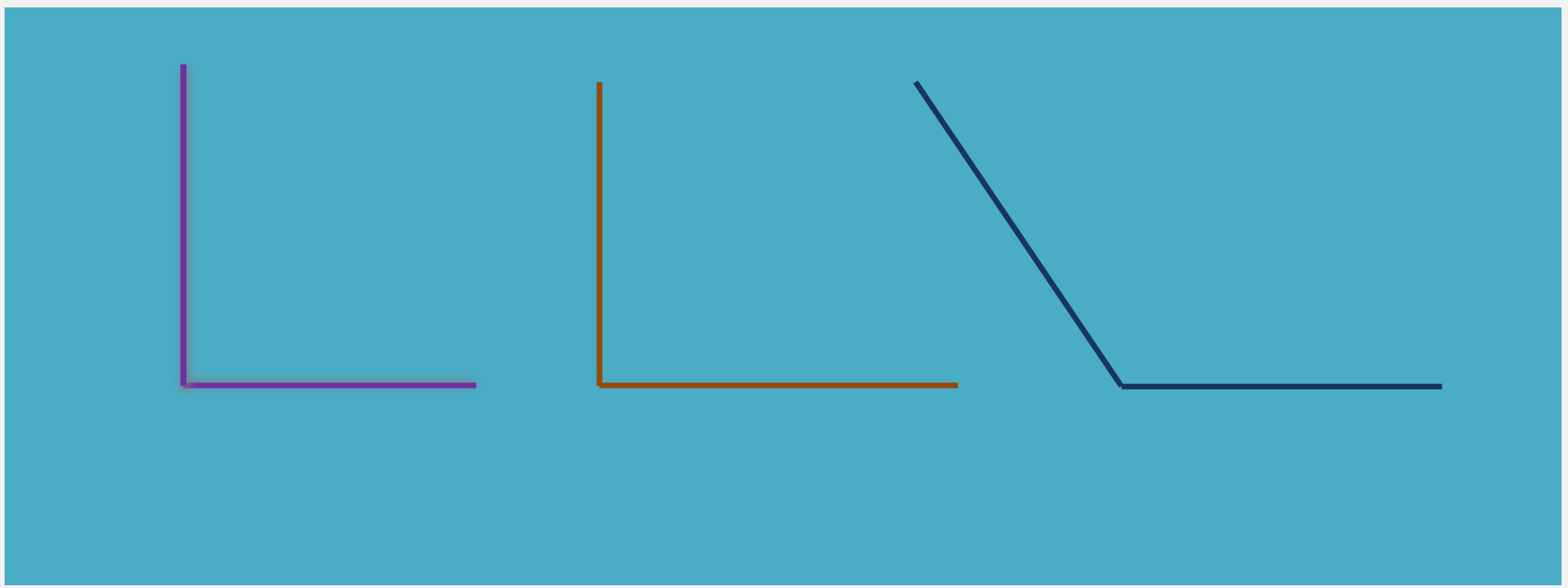

а)$0° < \alpha < 270°$ б)$270° < \alpha < 360°$ в)$180° < \alpha < 270°$

α-сумма трех углов

Оценить сумму градусных мер данных углов

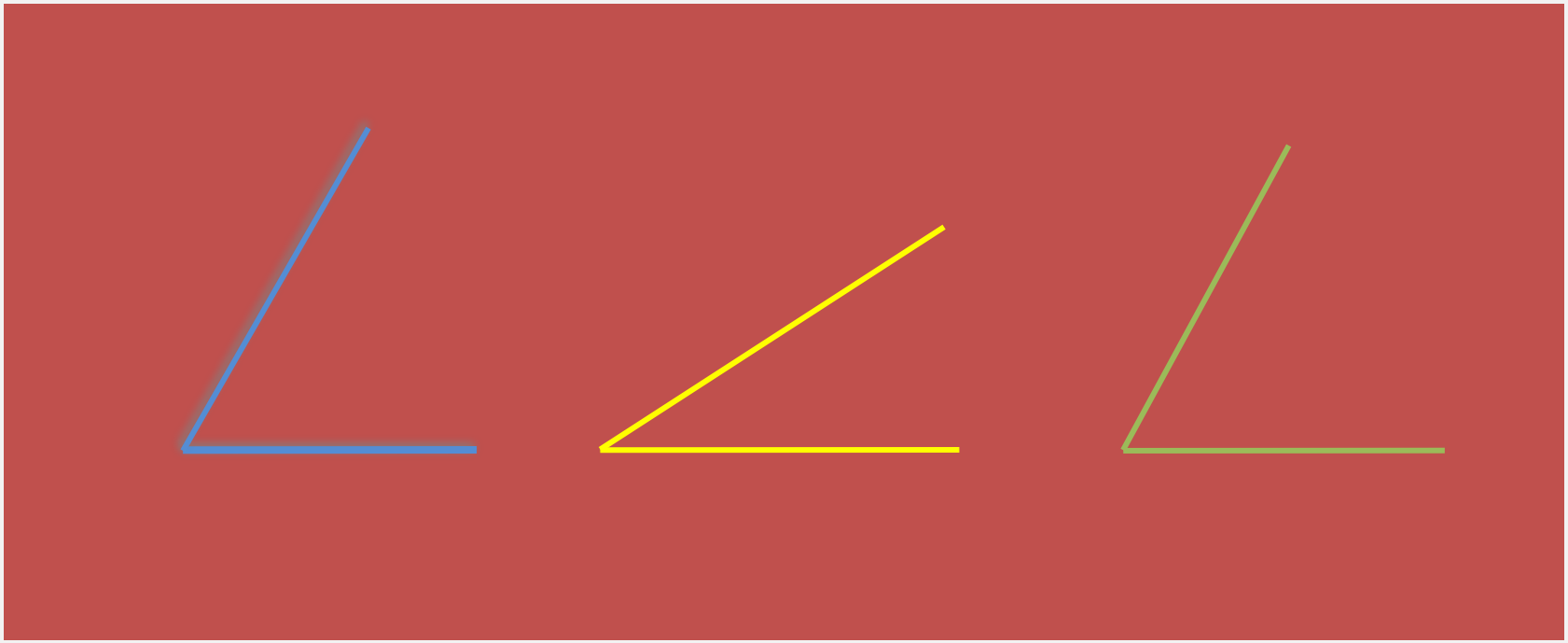

а)$0° < \alpha < 270°$ б)$270° < \alpha < 360°$ в)$180° < \alpha < 270°$

α-сумма трех углов

Оценить сумму градусных мер данных углов

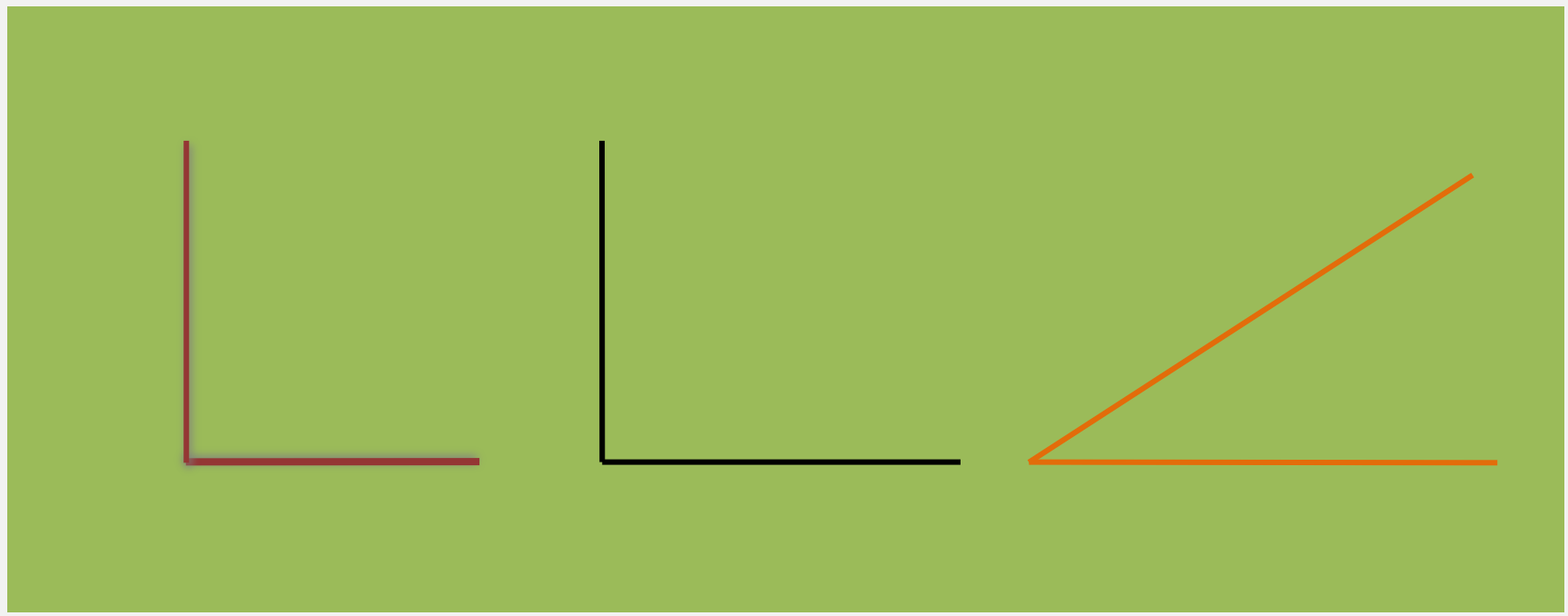

а)$0° < \alpha < 270°$ б)$270° < \alpha < 360°$ в)$180° < \alpha < 270°$

α-сумма трех углов

Мы на вершине

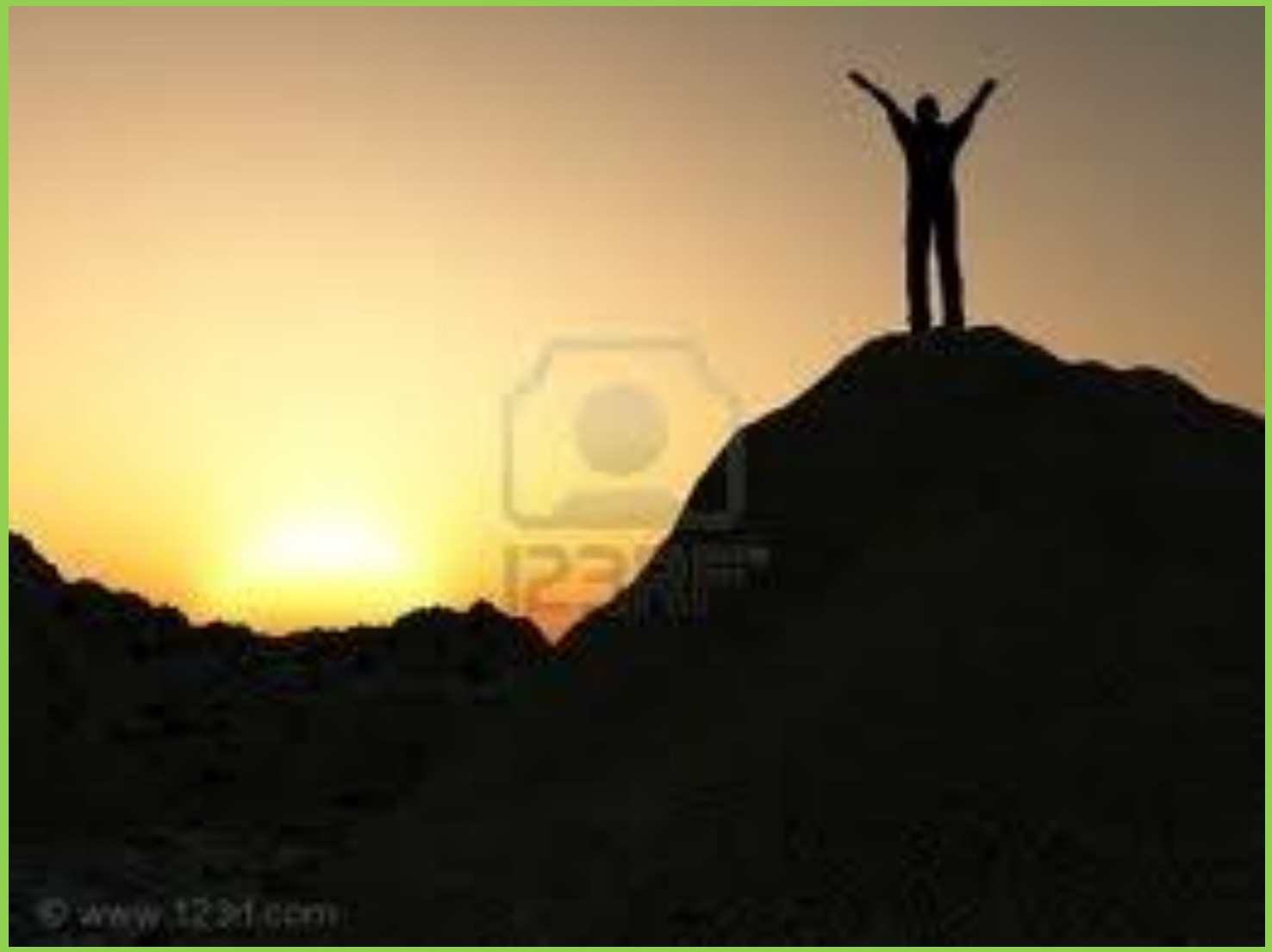

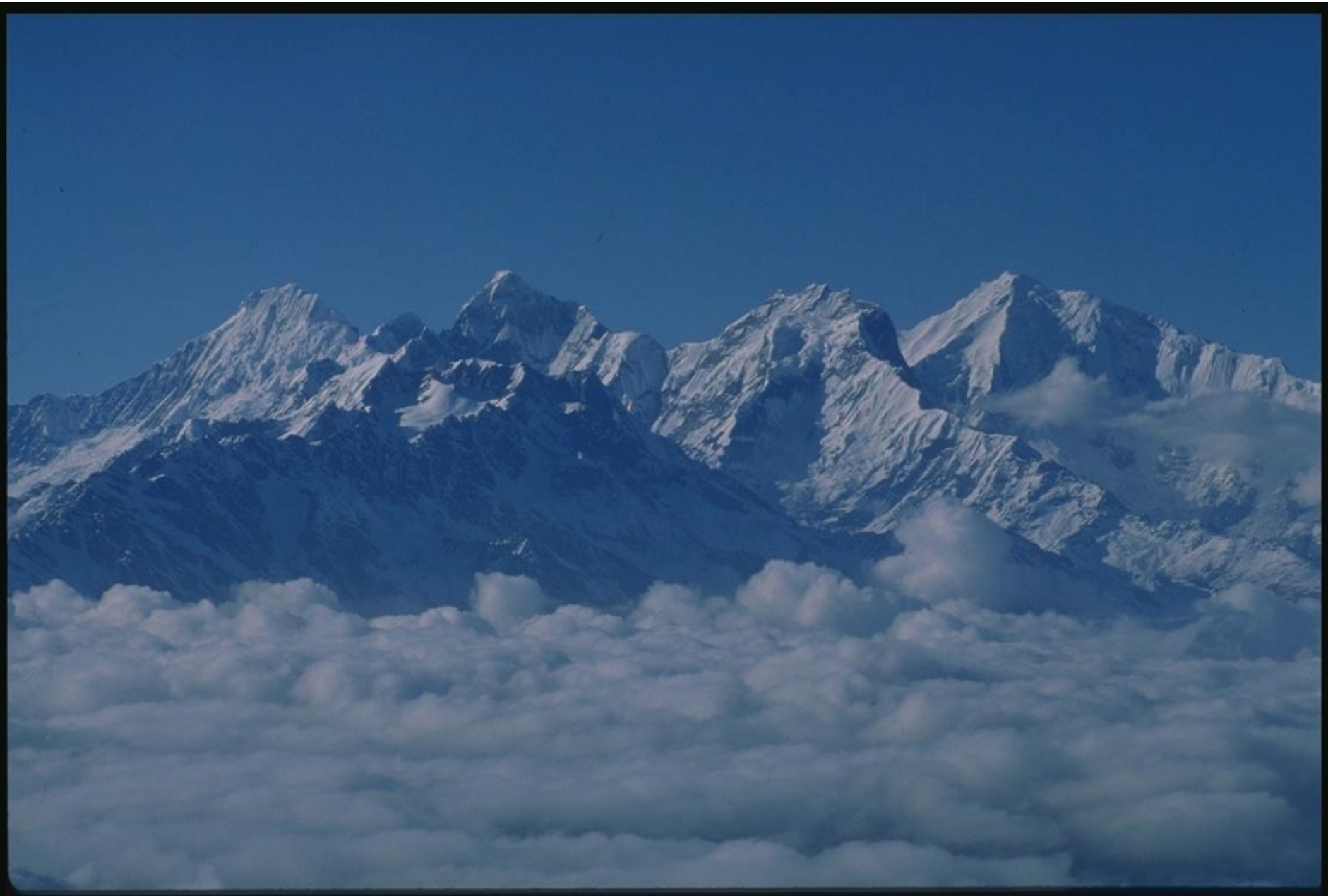

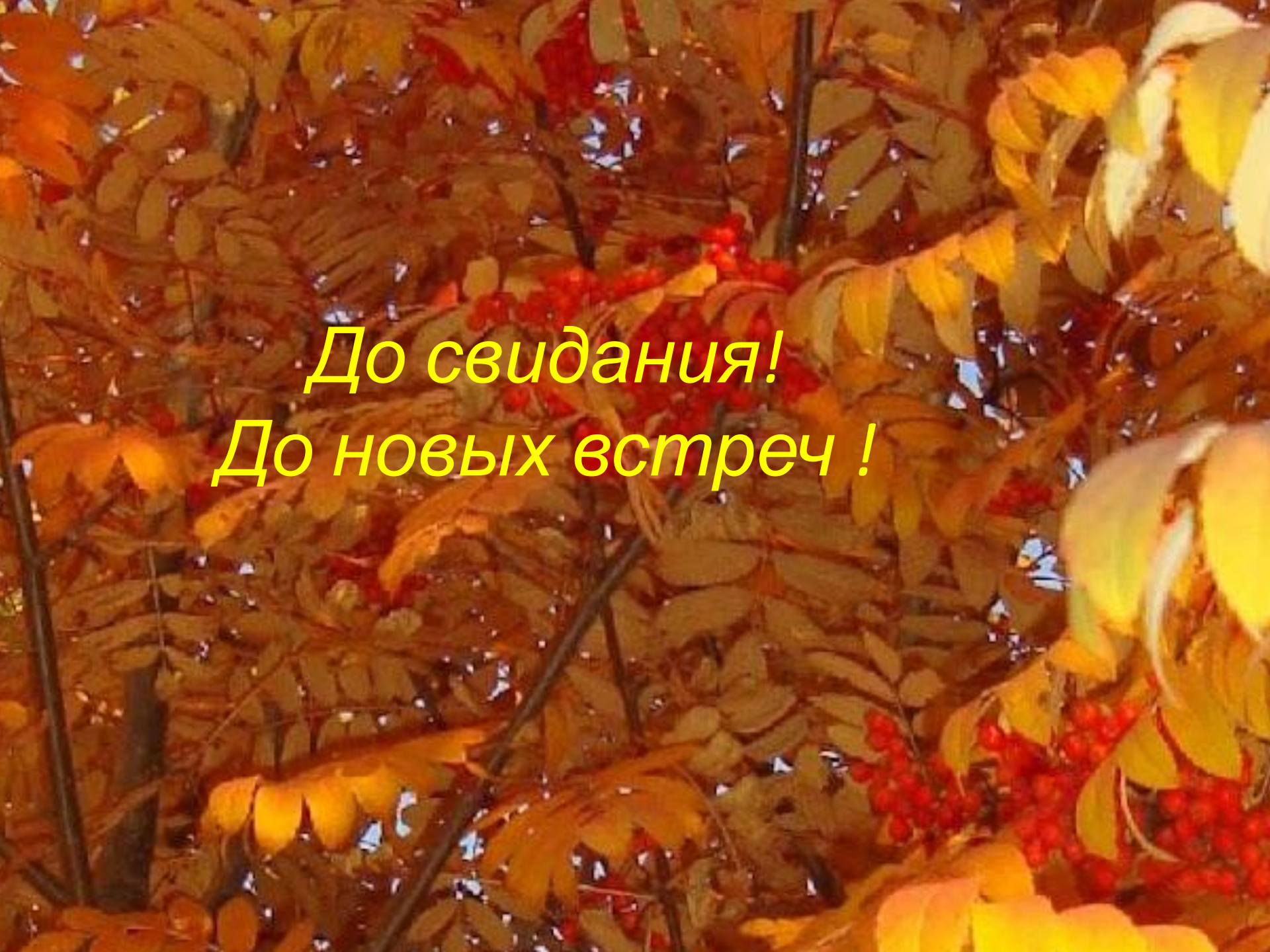
До свидания!
До новых встреч !

Найти величину угла

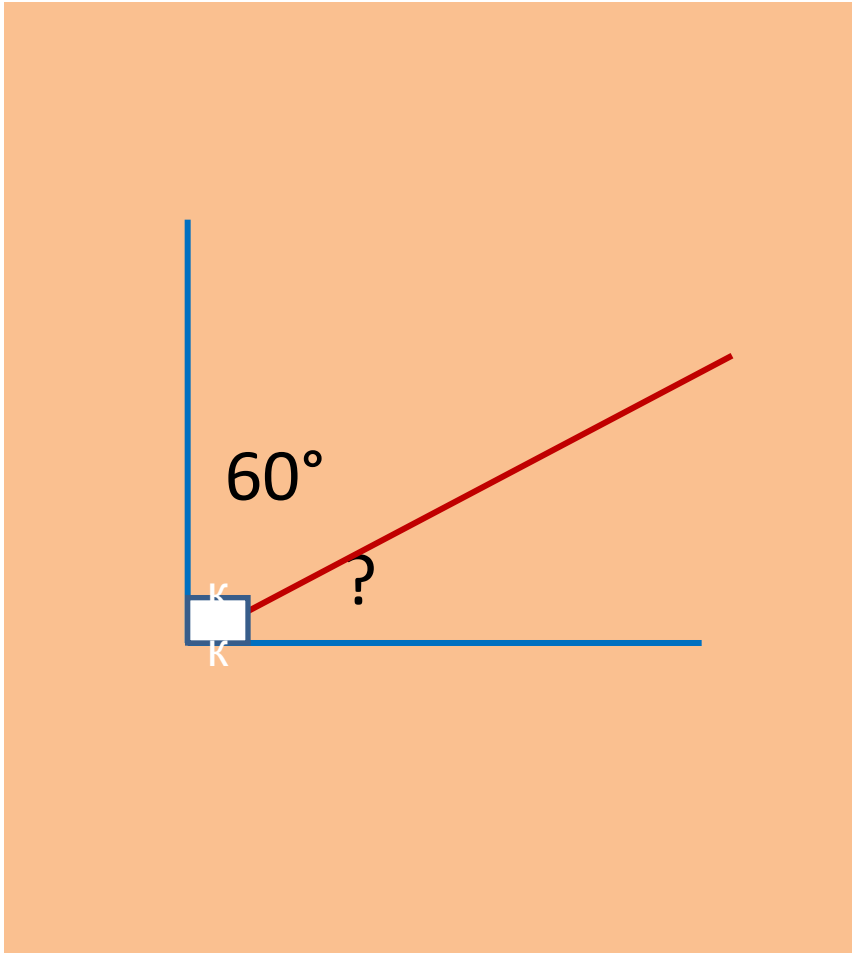

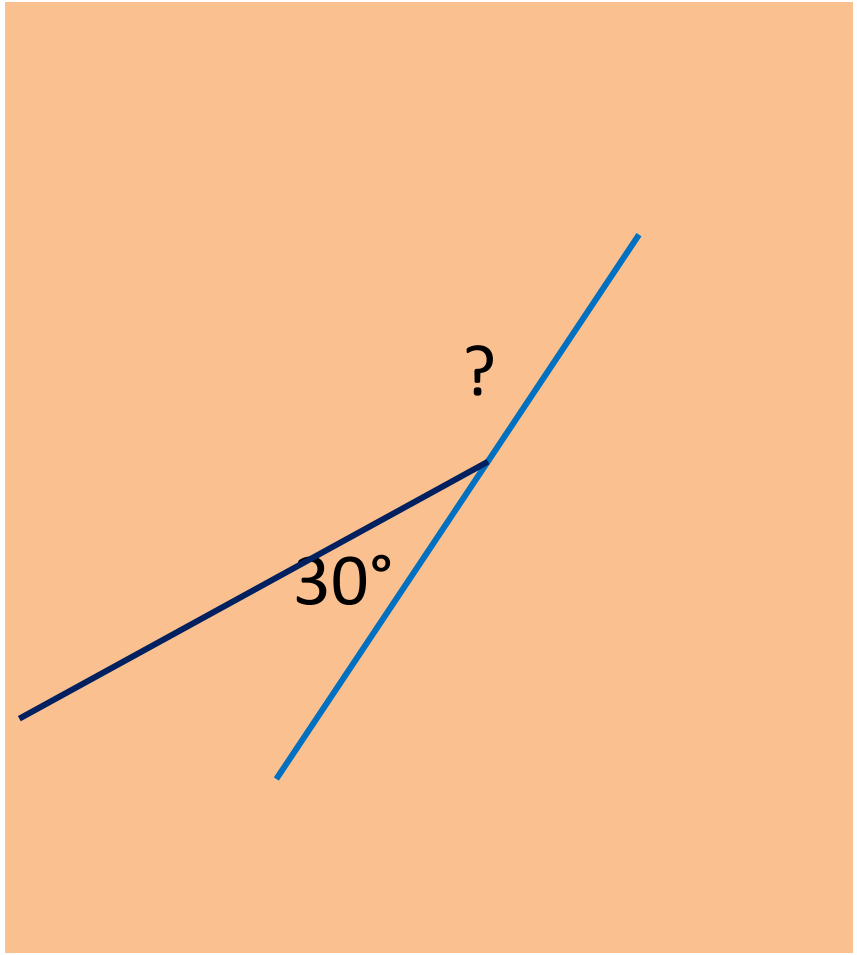