Объем прямоугольного параллелепипеда

Математика 5 класс.

900igr.net

Задание 1: Вычислить объемы фигур.

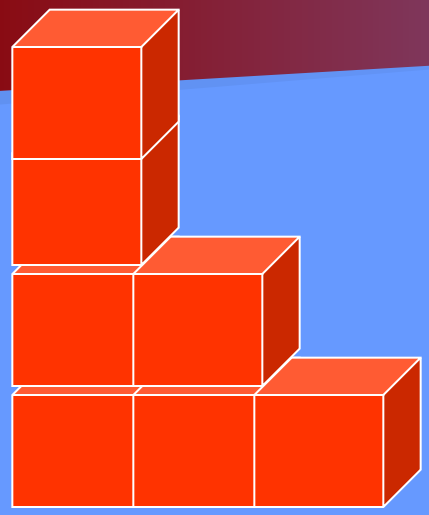

1

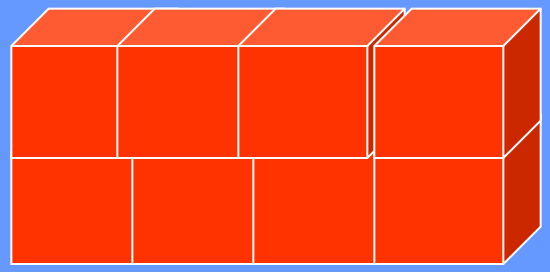

2

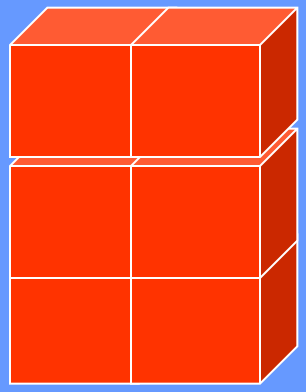

3

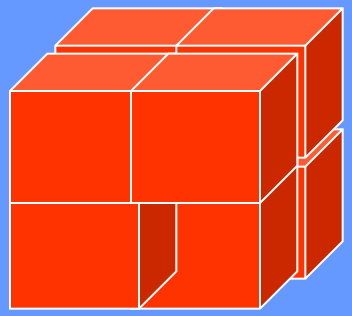

4

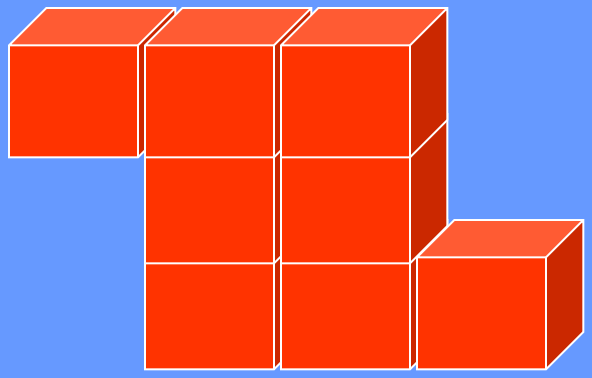

5

Задание 2:

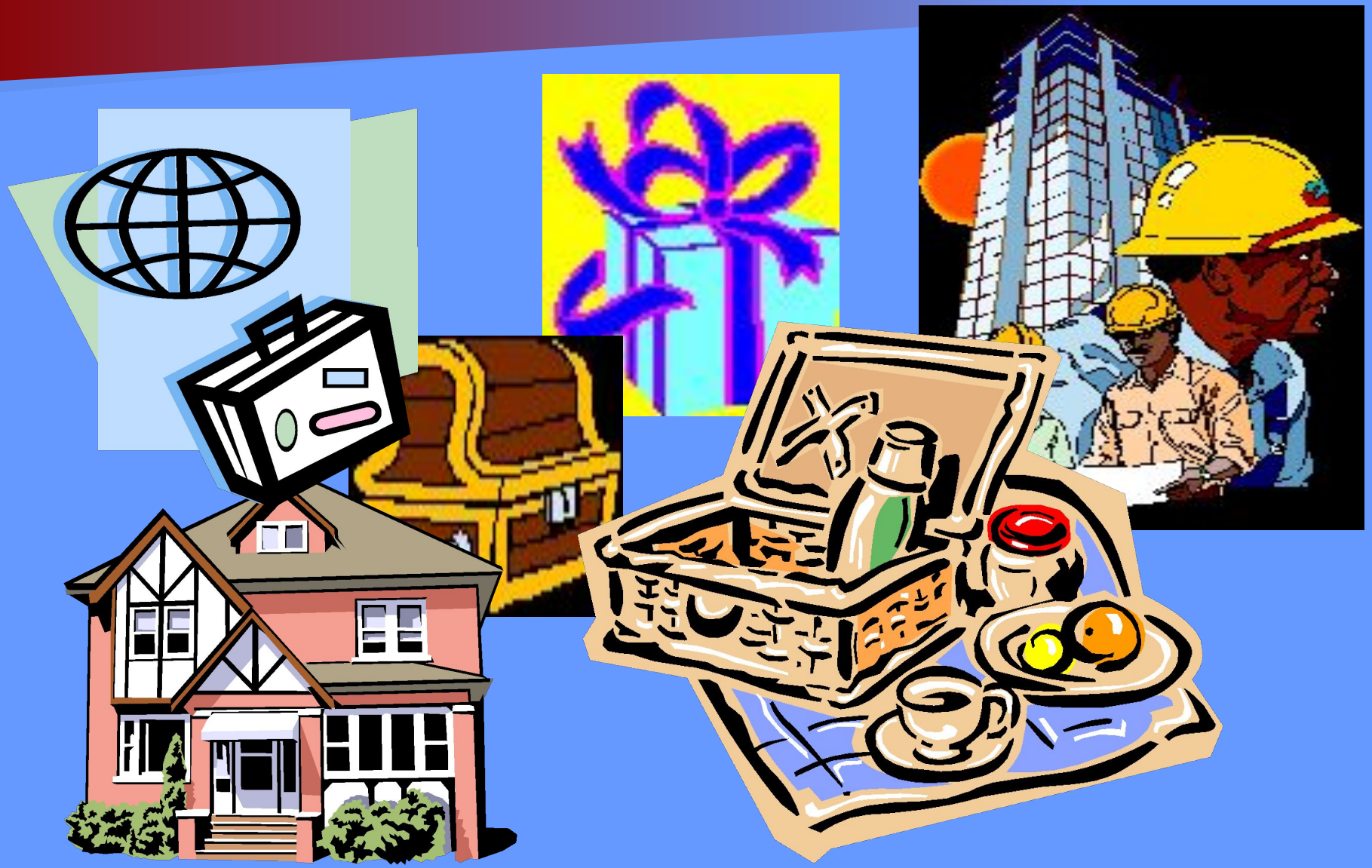

На каком из рисунков есть прямоугольные параллелепипеды?

Задание 3:

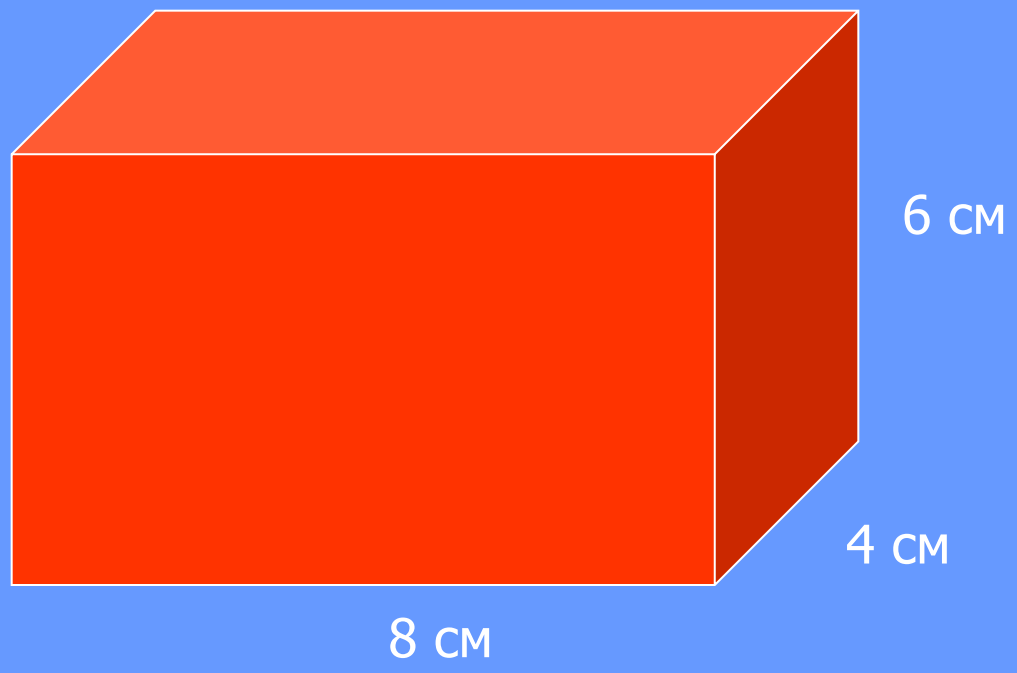

Вычислите объем прямоугольного параллелепипеда.

192 см^3

Найдите объем куба:

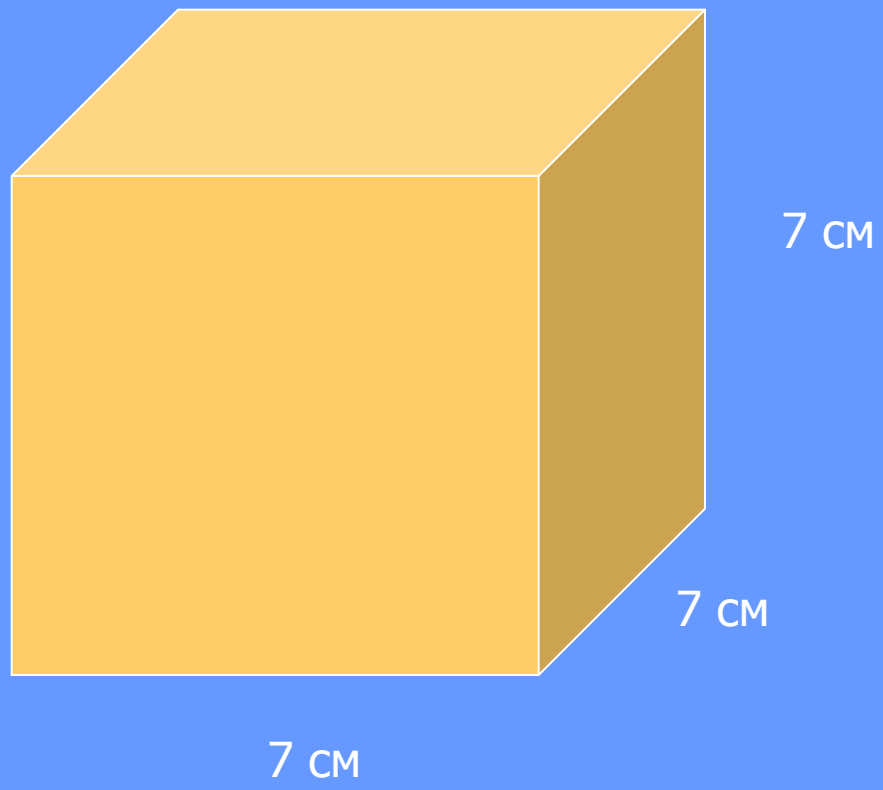

343 $см^3$

Запомни эти формулы!

- Для вычисления объема прямоугольного параллелепипеда:

$$V = a \cdot b \cdot c$$

- Для вычисления объема куба:

$$V = a^3$$

Проверь себя:

180

900

18000

285

2856

90

167

90000

Так держать!

Умница!

Подумай еще!

Ты не прав!