# Измерение высоты предмета

900igr.net

Задача:

определить высоту предмета

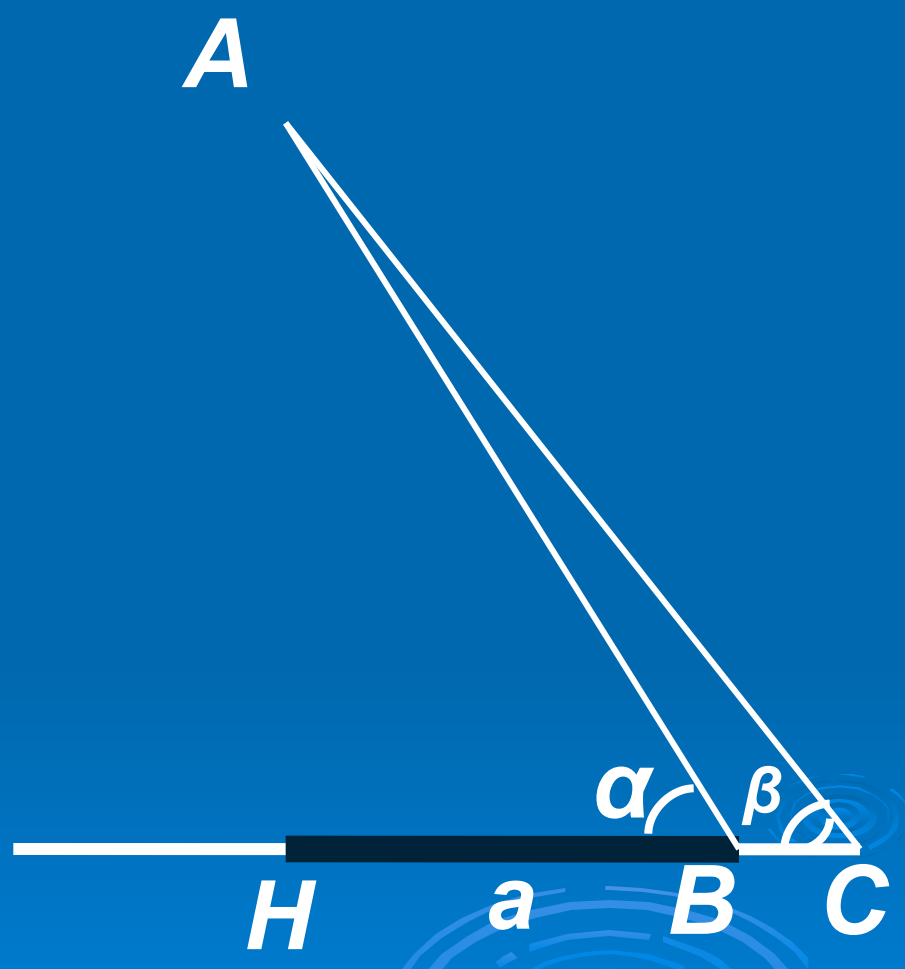

Отметим точку ***B*** на определенном расстоянии ***a*** от основания ***H*** предмета и измерим угол ***ABH***: $\angle ABH = \alpha$

По этим данным из прямоугольного треугольника ***ABH*** находим высоту предмета: $AH = a\,tg\,\alpha$

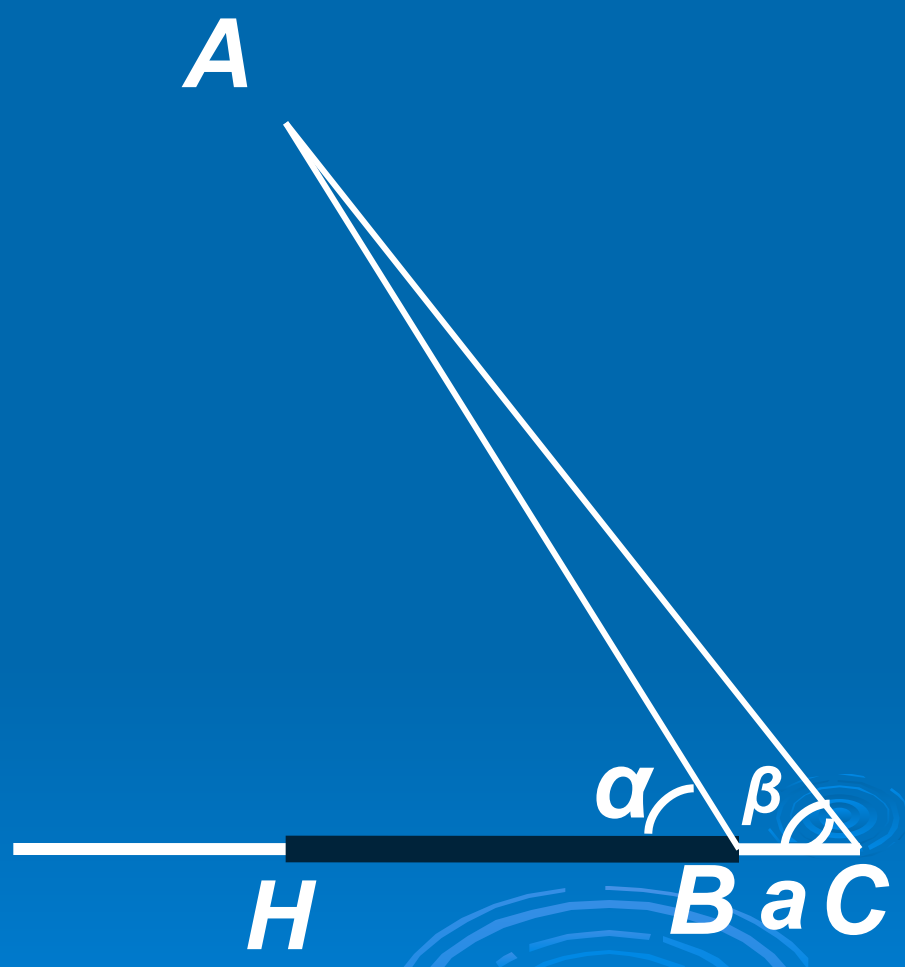

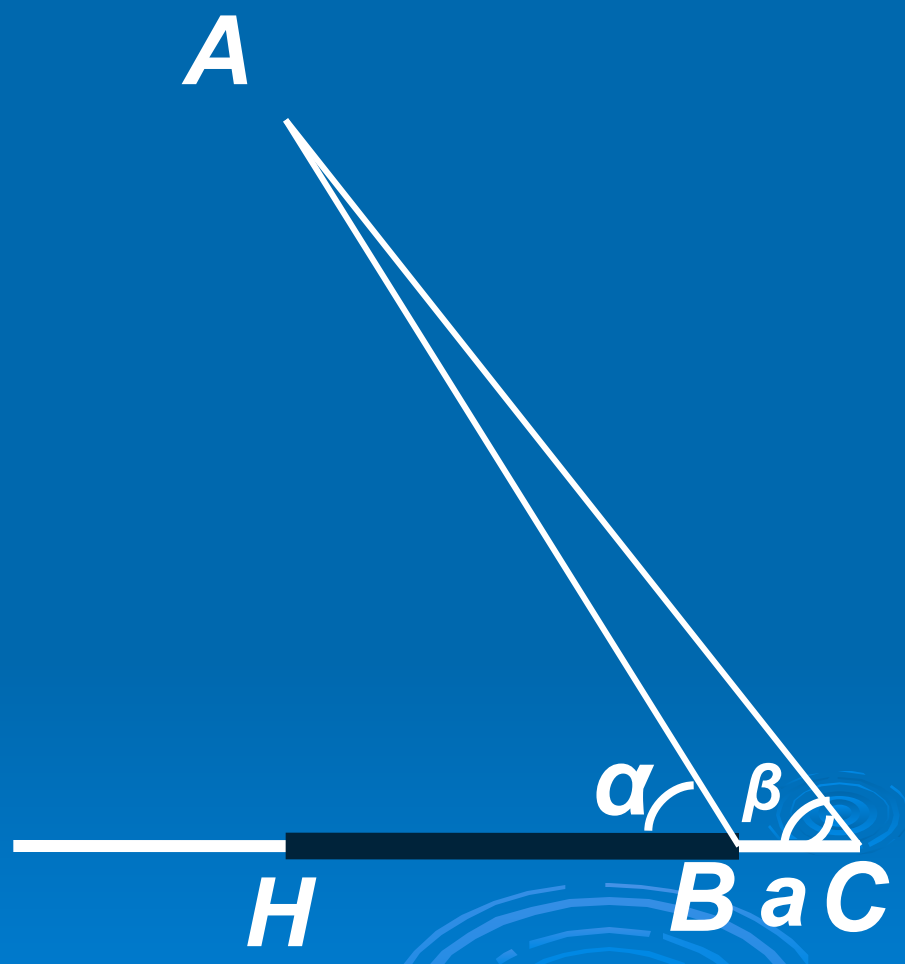

Если основание предмета недоступно, можно поступить так: на прямой проходящей через основание ***H*** предмета, отметим точки ***B*** и ***C*** на определенном расстоянии ***a*** друг от друга и измерим углы ***ABH*** и ***ACB***: $\angle ABH = \alpha$ и $\angle ACB = \beta$.

Эти данные позволяют определить все элементы треугольника ***ABC***, в частности ***AB***. $\angle ABH$ – внешний угол

Используя теорему синусов, находим АВ:

$AB = a \sin\beta / \sin(\alpha - \beta)$

Из прямоугольного треугольника АВН находим высоту АН предмета:

$AH = AB \cdot \sin\alpha$

Итак,

$AH = a \sin\alpha \sin\beta / \sin(\alpha - \beta)$

***Спасибо за внимание!***