МАТЕМАТИЧЕСКАЯ ВИКТОРИНА

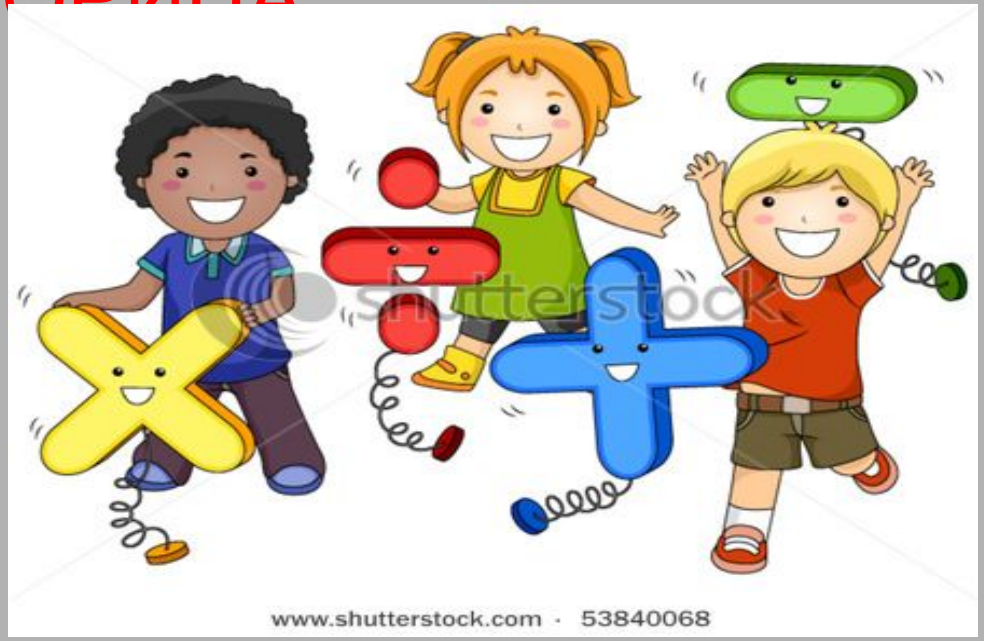

Подготовила: учитель начальных классов
I квалификационной категории
Суина А.М.

Барсучиха-бабушка
Испекла оладушков:
Угостила двух внучат –
Двух драчливых
барсучат.
А внучата не наелись,
С рёвом блюдцами
стучат.
Ну-ка, сколько
барсучат
Ждут добавки и
молчат?

ALLDAY.RU

Ответ: Никто не молчит, а с рёвом ждут двое.

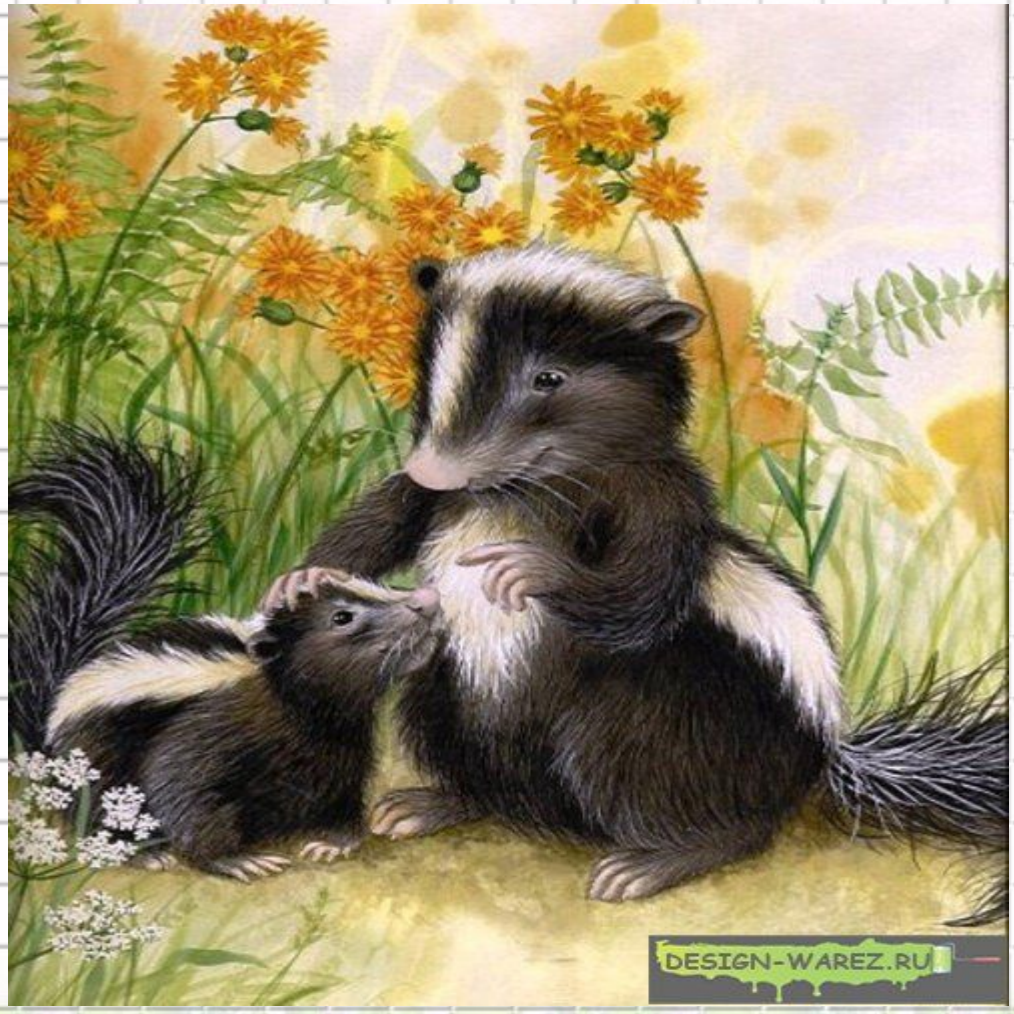

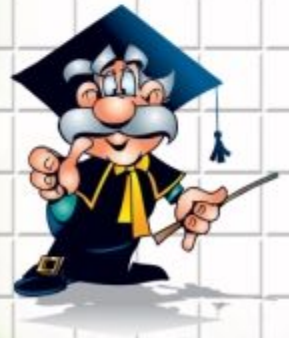

В село прибыли из города в одно и то же время «Москвич» и «Волга». «Москвич» ехал медленнее, чем «Волга». Какая машина раньше выехала из города?

ALLDAY.RU

Ответ:
«Москвич»

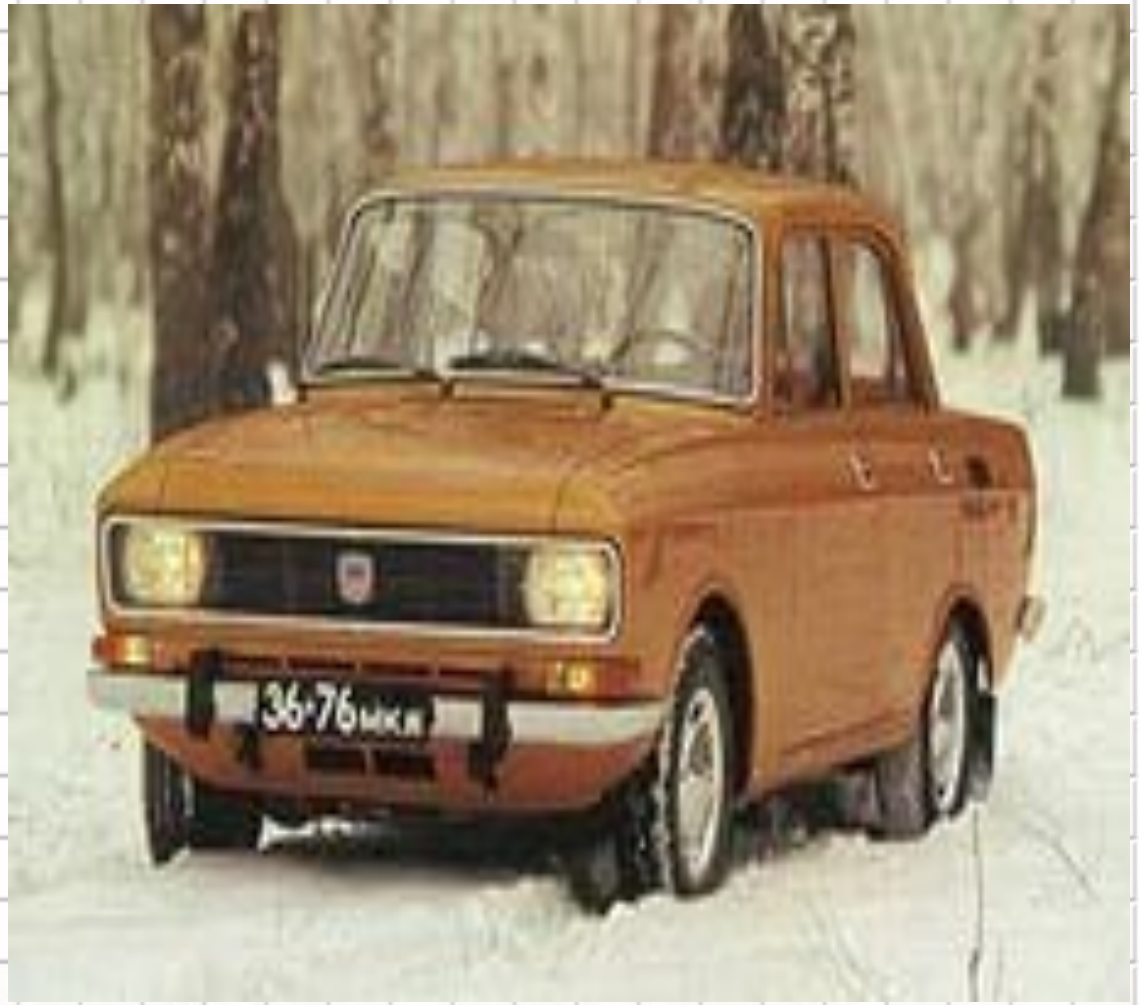

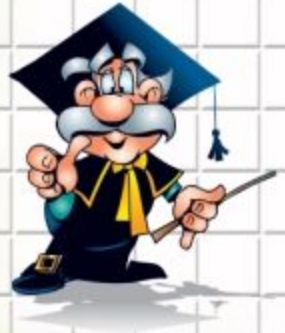

Какую геометрическую фигуру носят на голове мужчины?

ALLDAY.RU

Ответ:
Цилиндр

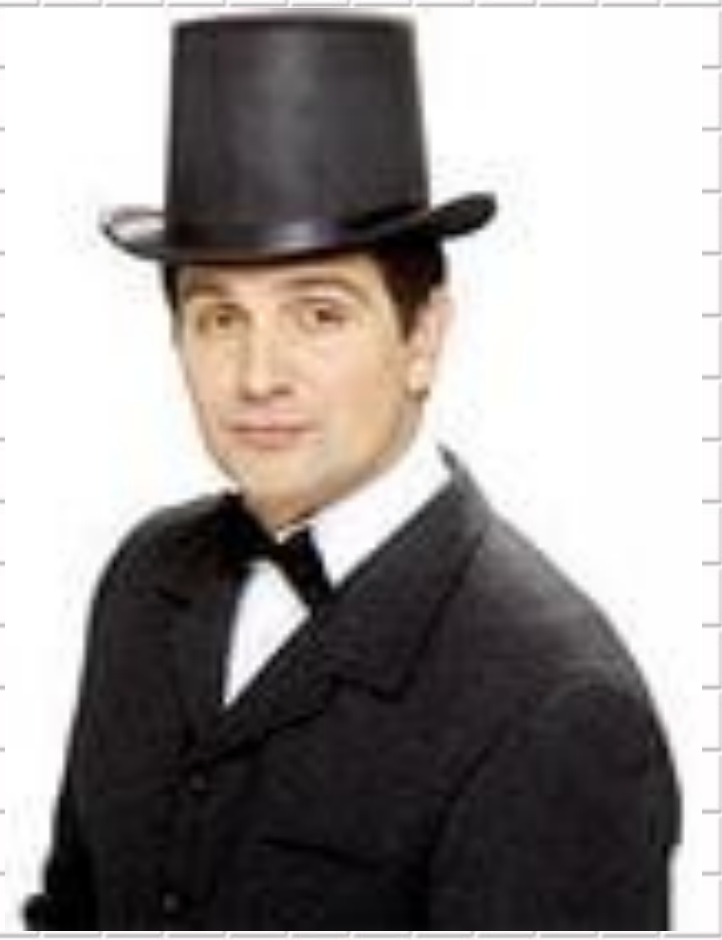

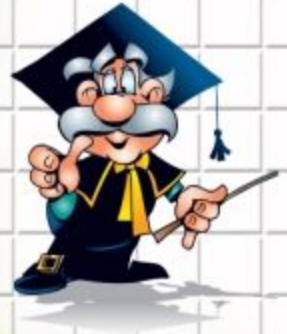

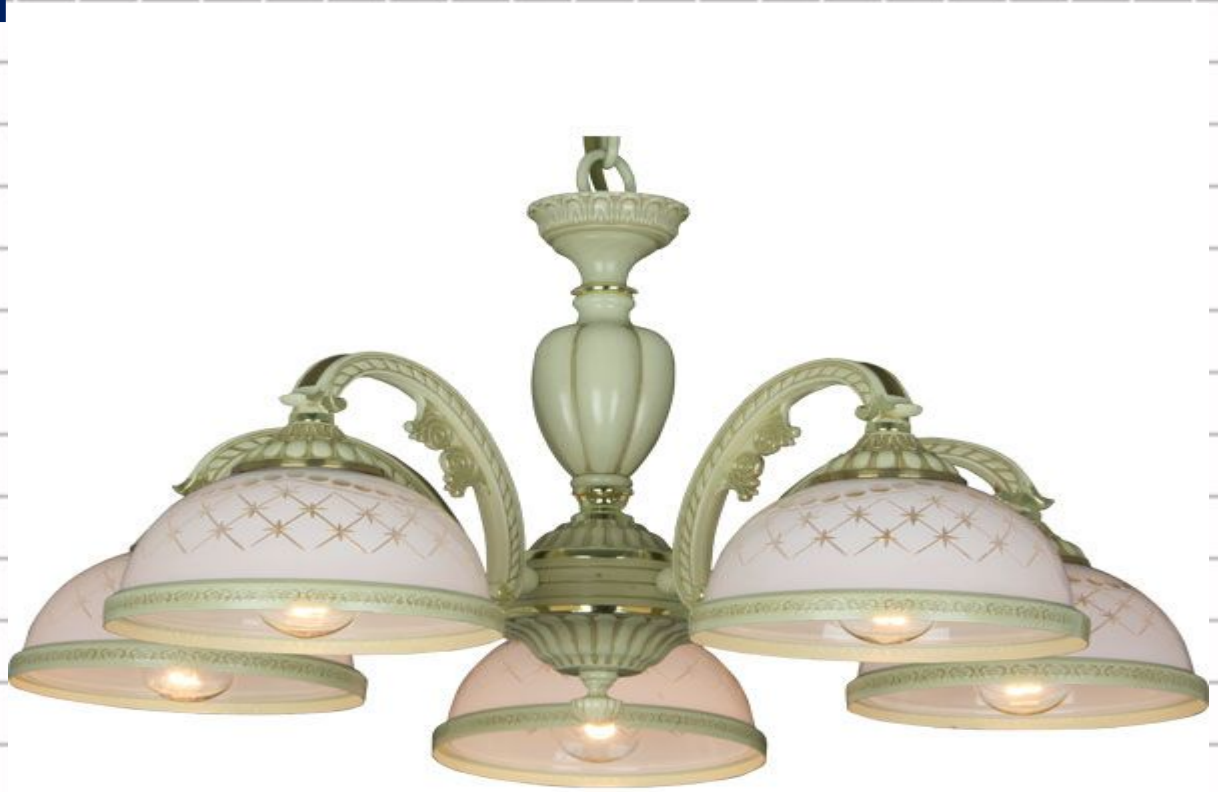

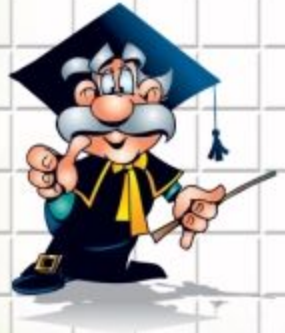

Пять лампочек тускло горели в люстре.
Хлопнули двери – и две перегорели.
Сделать нужно вам малость:
Сказать, сколько ламп осталось?

ALLDAY.RU

Ответ: 5 ламп

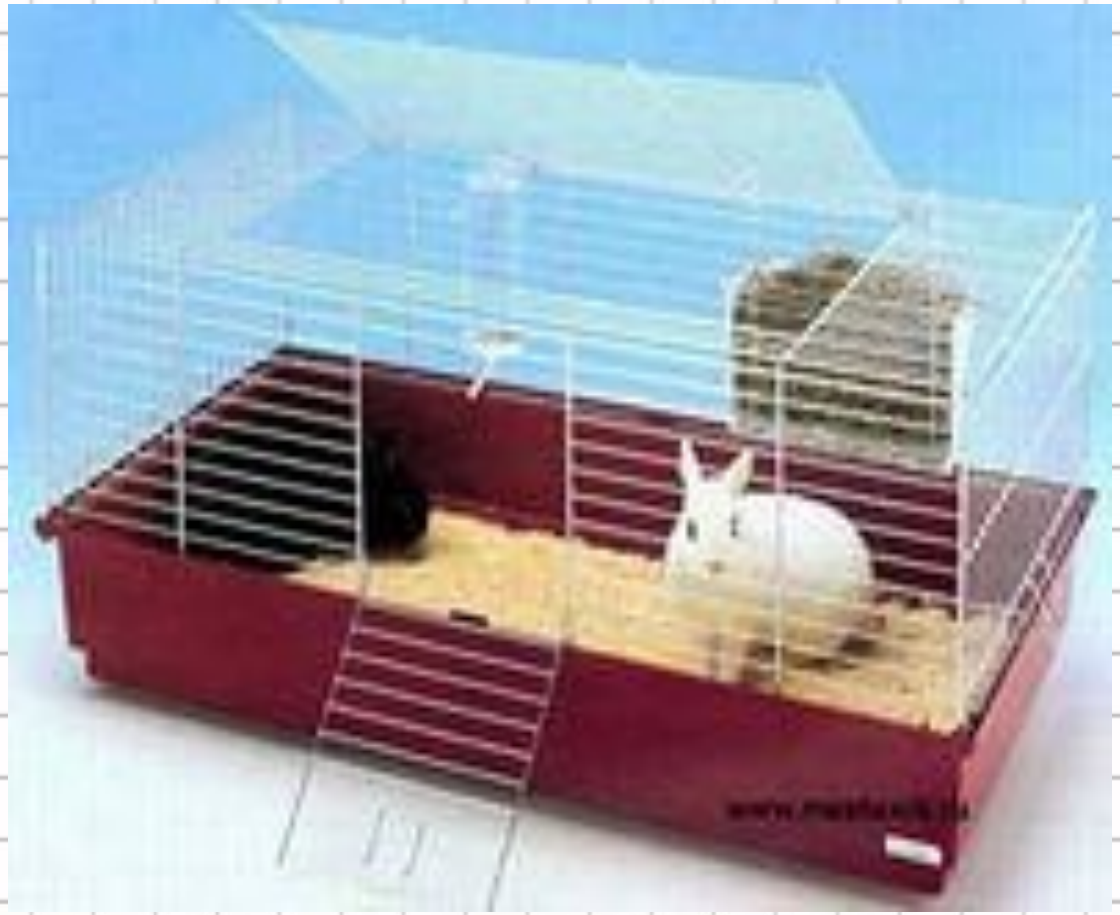

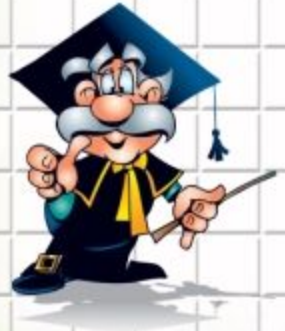

В клетке находились четыре кролика.
Четверо ребят купили по одному из этих кроликов, и один кролик остался в клетке.
Как это могло случится?

ALLDAY.RU

Ответ: один мальчик купли кролика вместе с клеткой.

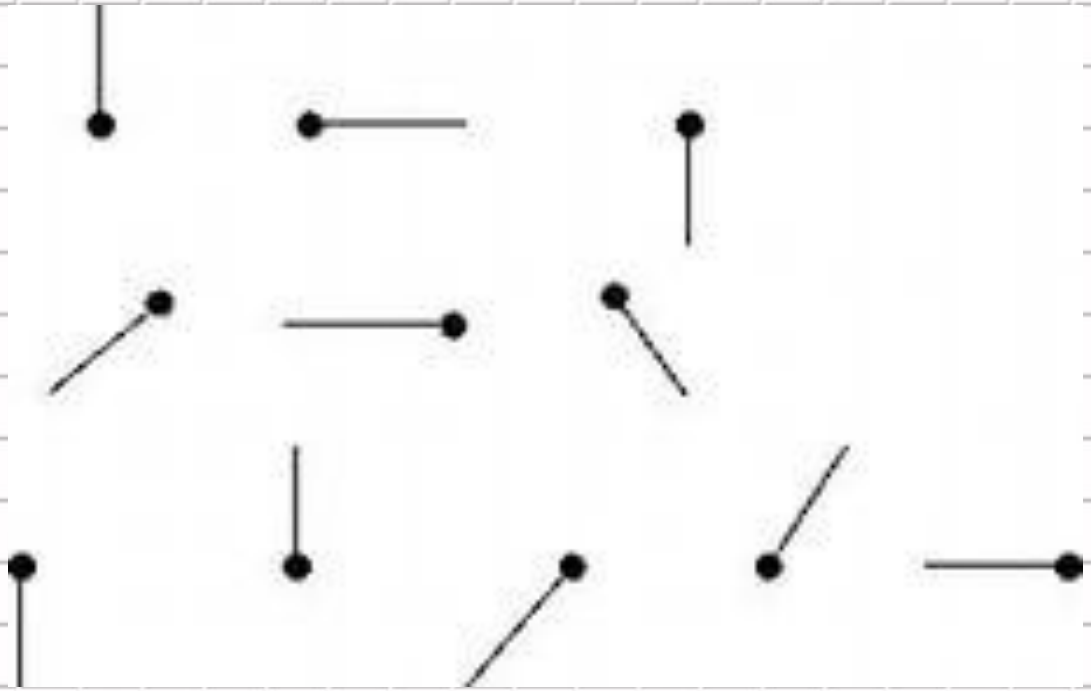

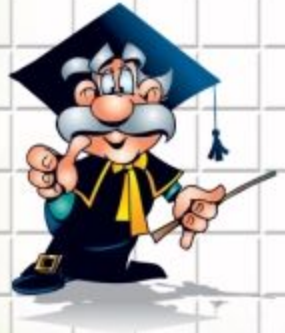

Какие геометрические фигуры
дружат с солнцем?

ALLDAY.RU

Ответ: лучи

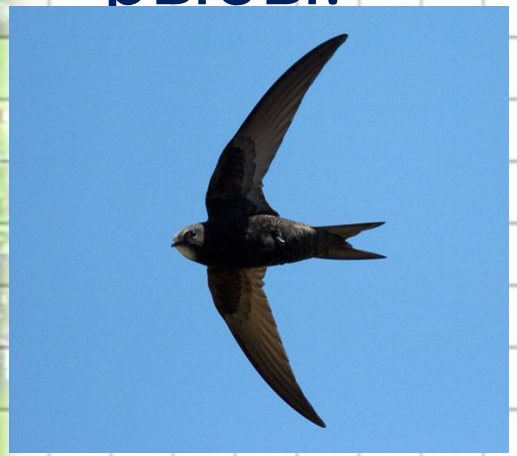

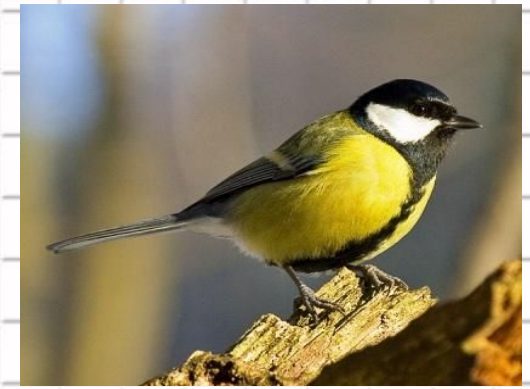

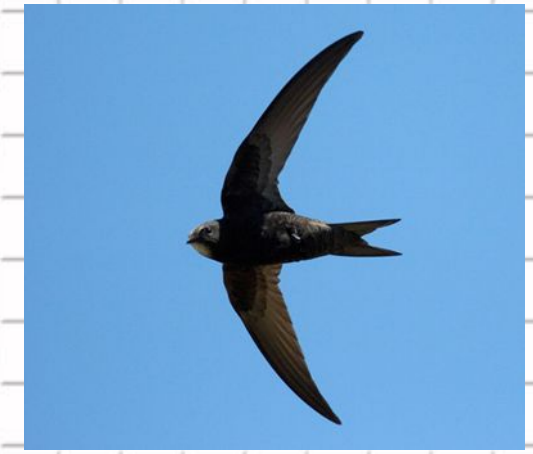

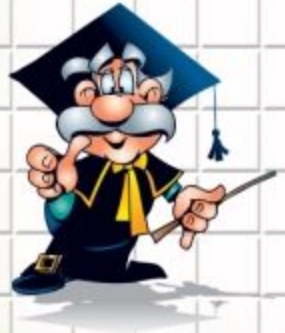

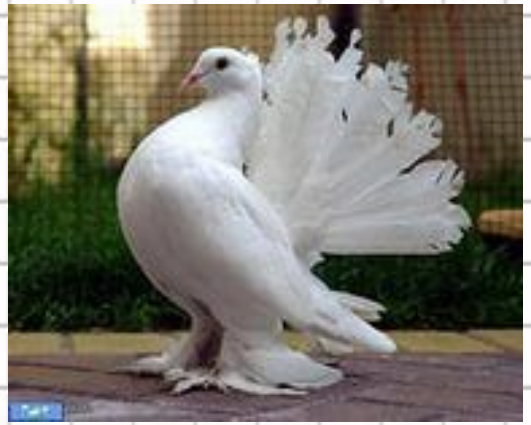

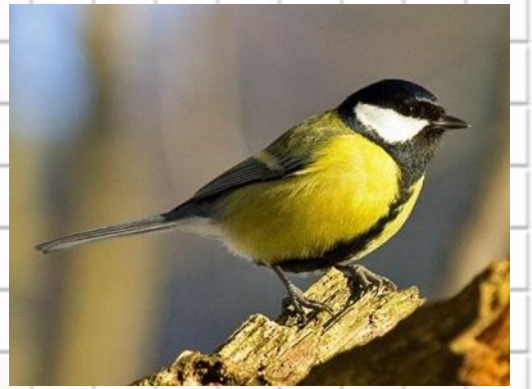

Над рекой летели птицы:
Голубь, щука, две синицы,
Два стрижа и пять угрей.
Сколько птиц? Ответь скорей!

ALLDAY.RU

Ответ: 5 птиц; щука и угри – рыбы.

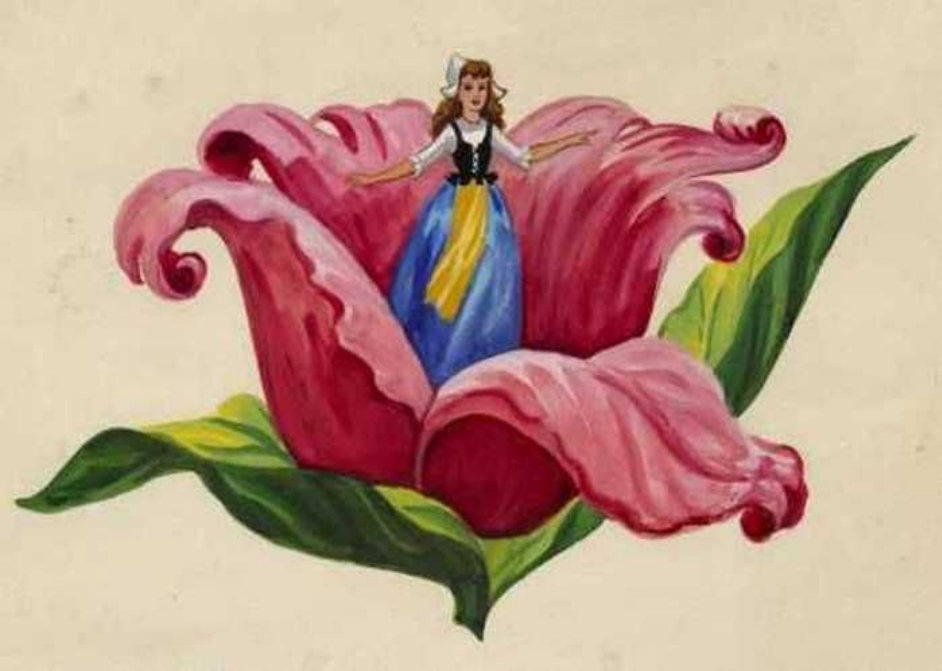

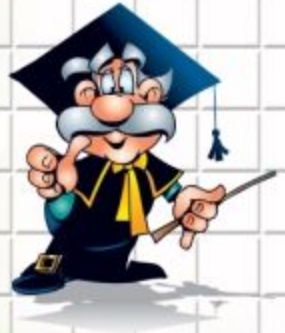

Имя какой сказочной героини произошло
от названия единицы измерения длины?

ALLDAY.RU

Ответ: Дюймовочка (дюйм = 2,54 см)

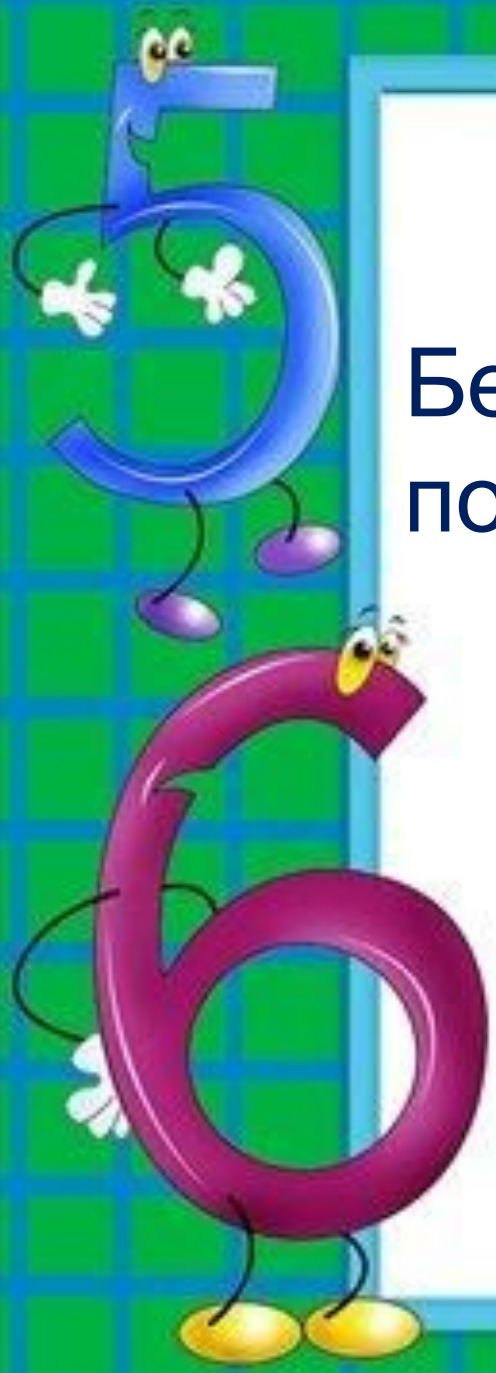

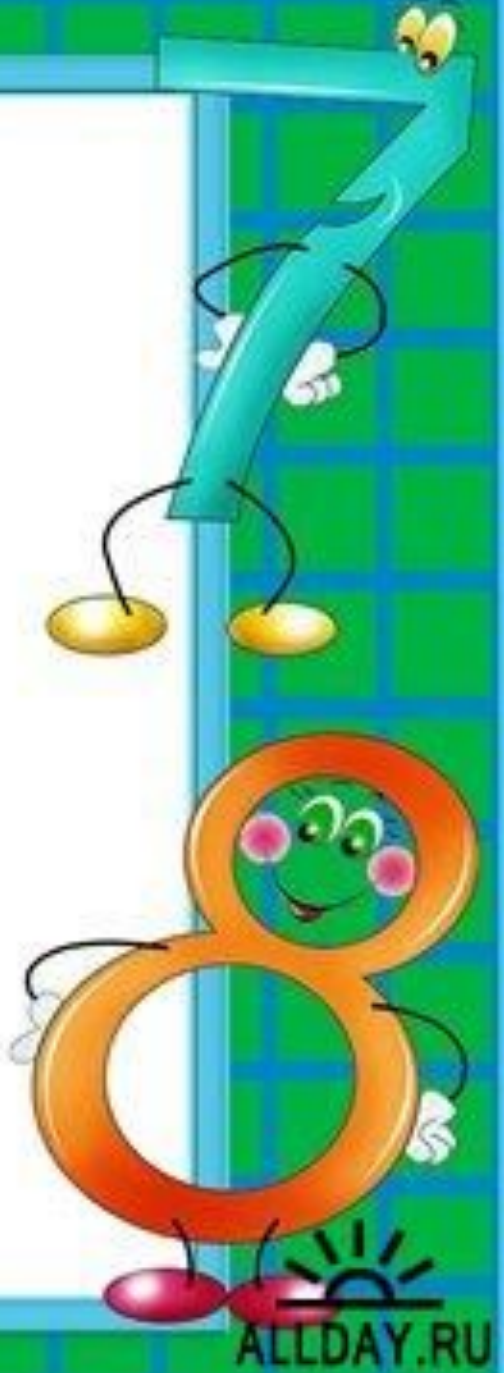

Без чего дом не построишь?

Ответ: без углов

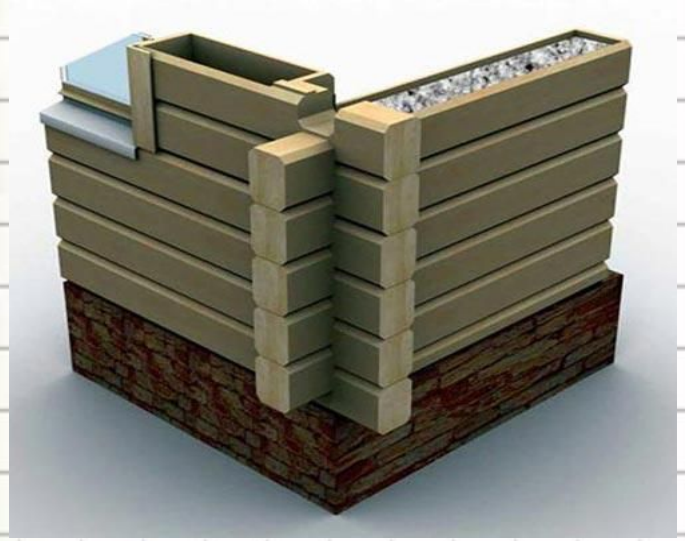

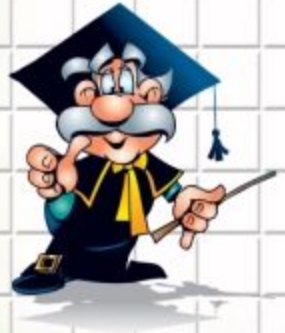

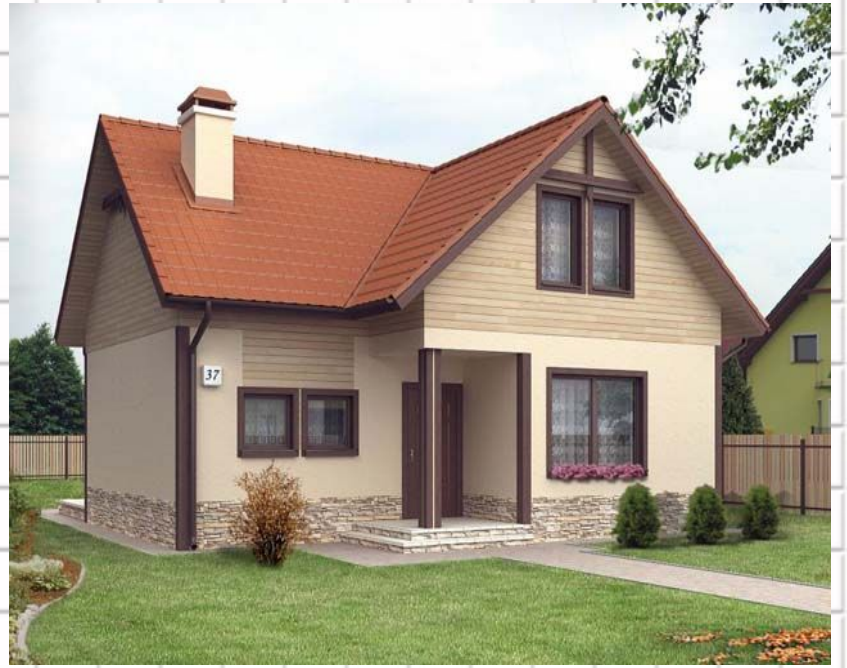

Оля выше Веры, а Вера выше Наташи.
Кто выше: Наташа или Оля?

ALLDAY.RU

Ответ:
Оля

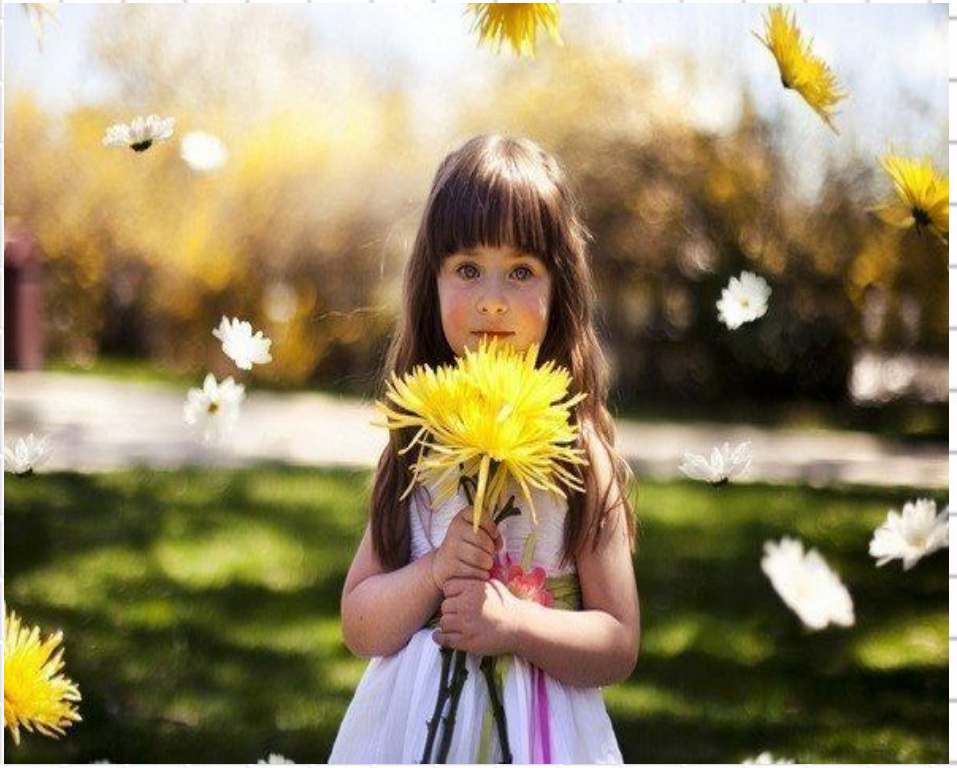

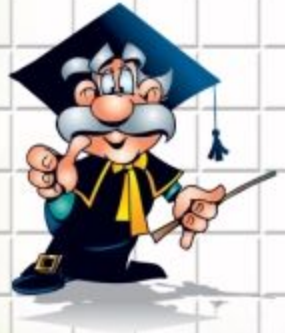

Сосчитайте, сколько на рисунке треугольников и четырехугольников.

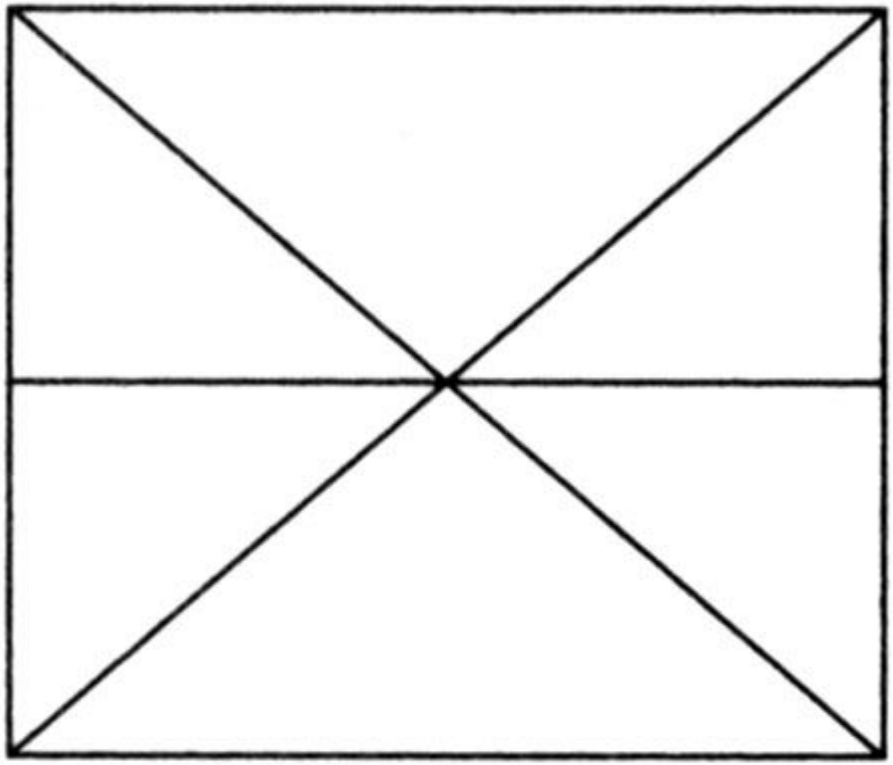

ALLDAY.RU

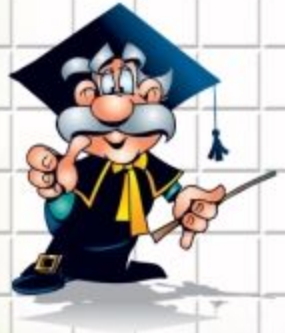

Ответ: Треугольников - 12, четырехугольников - 7

Из города А в город В самолет летит 80 мин, а обратно - 1 ч 20 мин. Почему?

ALLDAY.RU

Ответ: 80 мин = 1 ч 20 мин

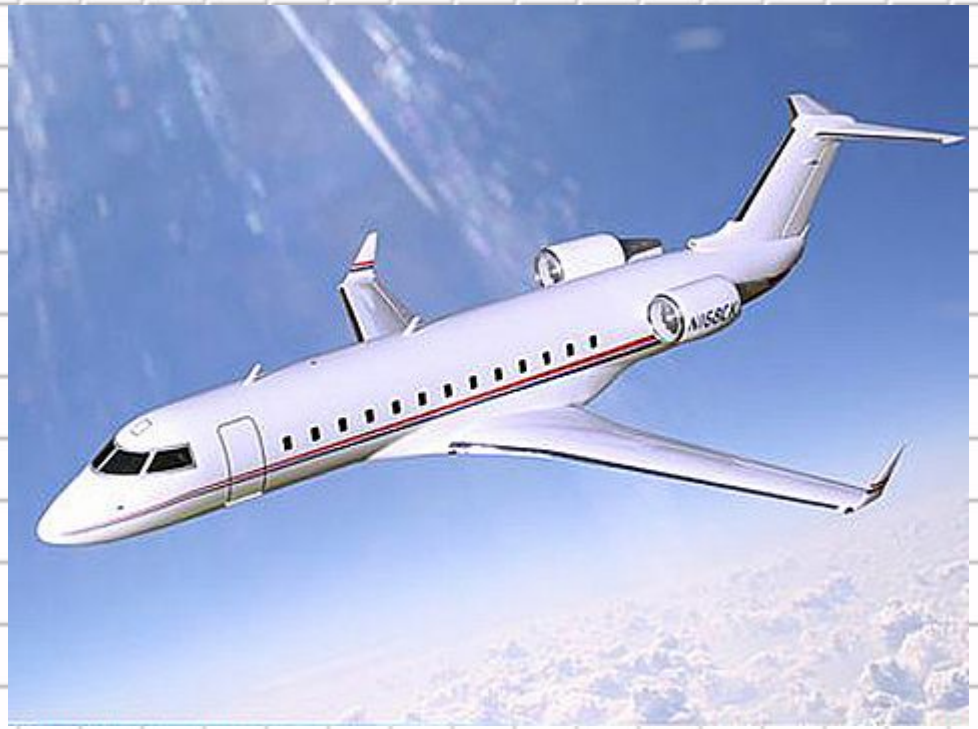

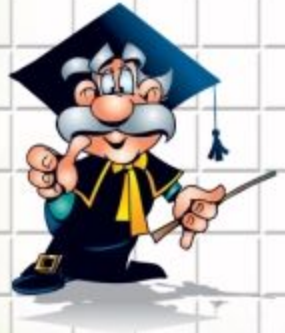

Пара лошадей пробежала 40 км. Сколько пробежала одна лошадь?

ALLDAY.RU

Ответ: 40 км

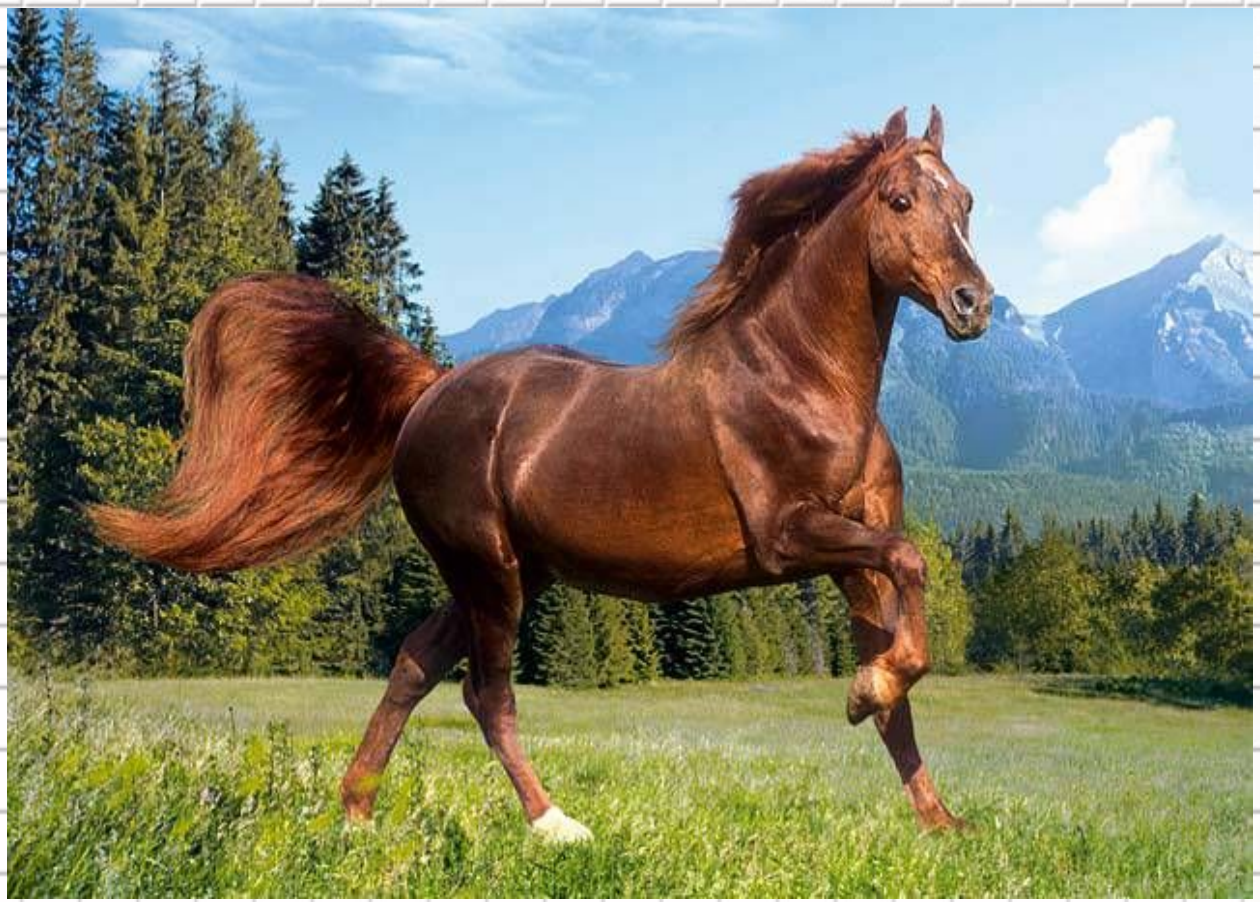

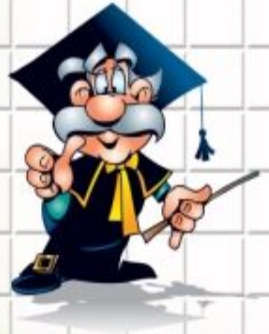

Летела стая гусей: один гусь впереди и два позади, один позади и два впереди, один гусь между двумя и три в ряд. Сколько всего было гусей?

ALLDAY.RU

Ответ: 3 гуся

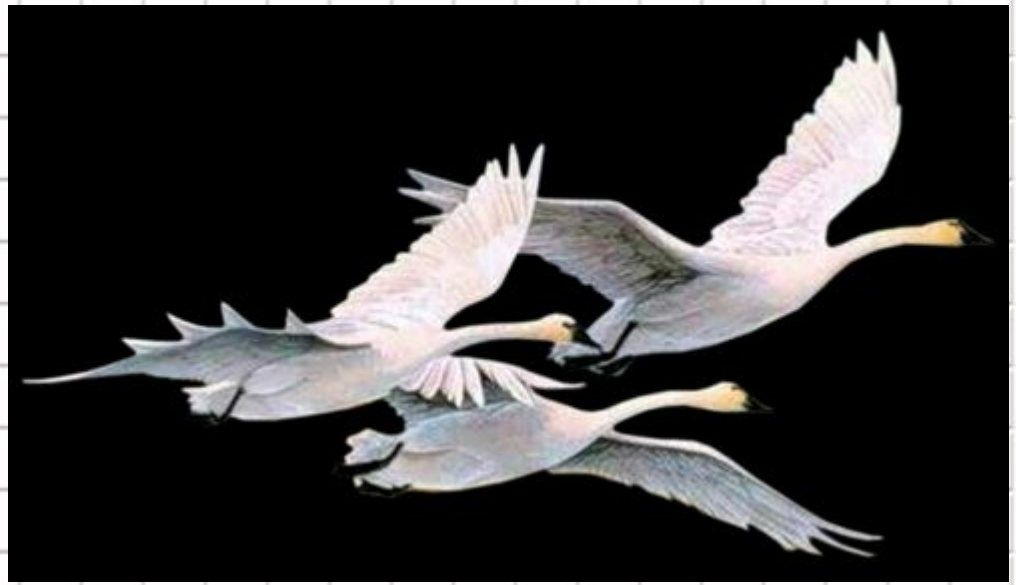

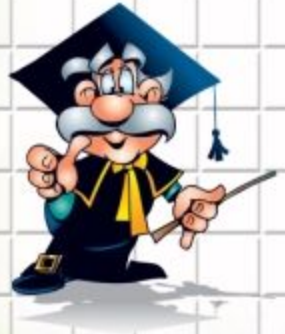

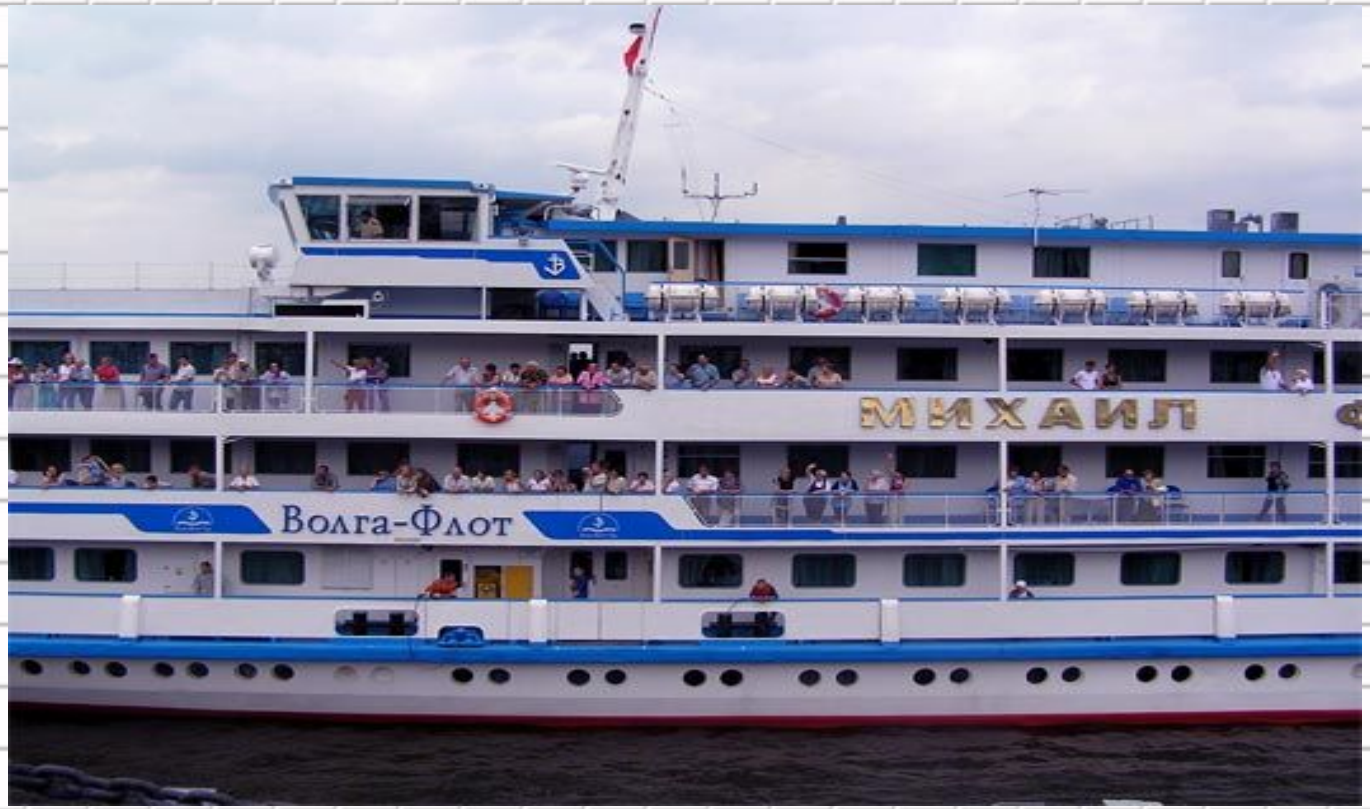

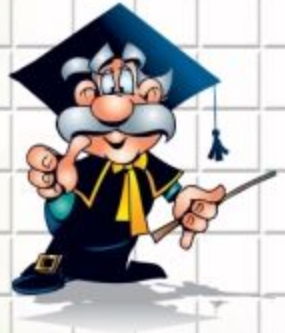

Мы только с парохода,
Мы только из похода.
Одиннадцать недель
Гостили на воде.
А сколько это дней?
Ты посчитай верней.

ALLDAY.RU

Ответ: 77 дней

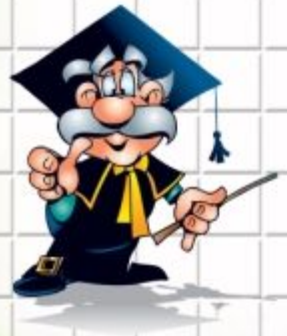

Каким образом нужно разместить палку на столе, чтобы получился треугольник?

ALLDAY.RU

Ответ: Необходимо положить палку на угол стола.